Градустық шамасы берілген бұрышты салу

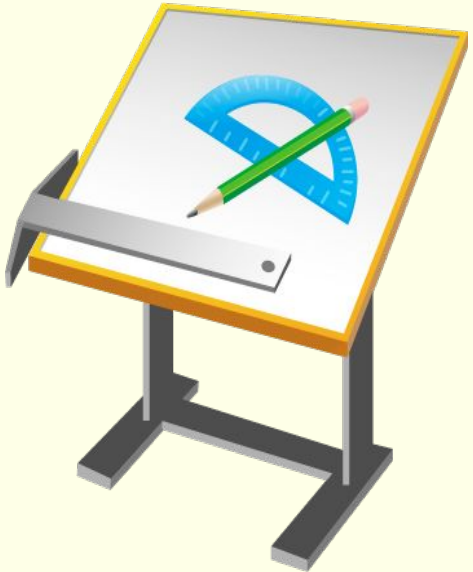

Берілген бұрыштарды атаңдар:

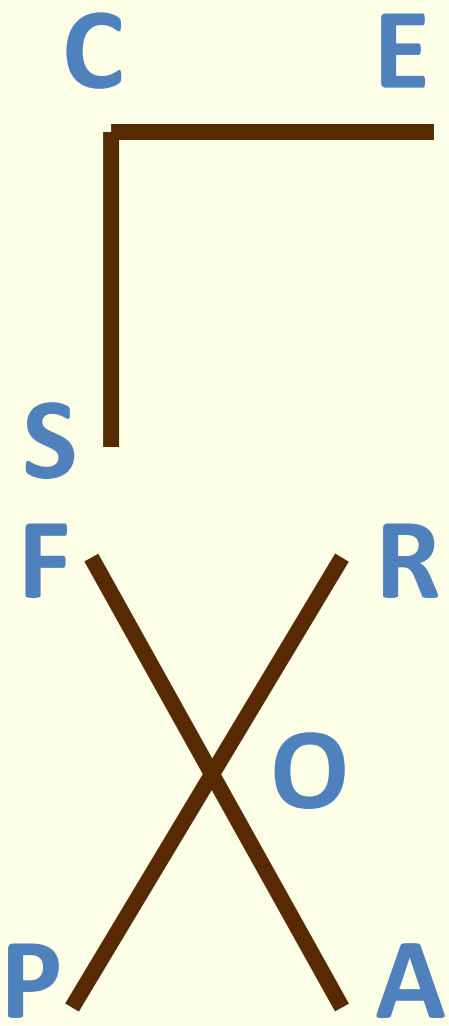

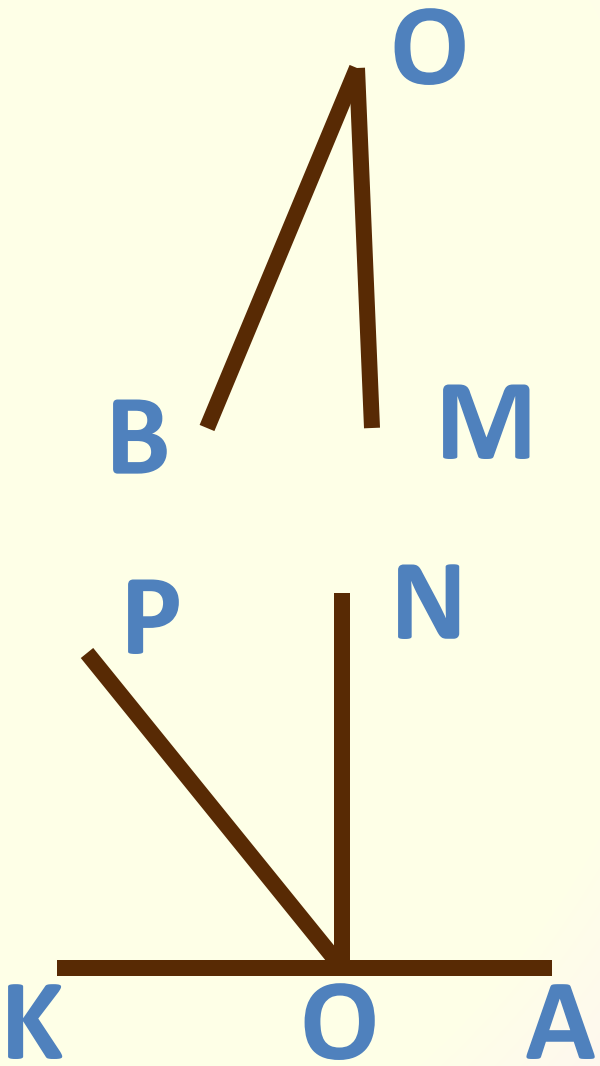

Транспортирдің шкаласы

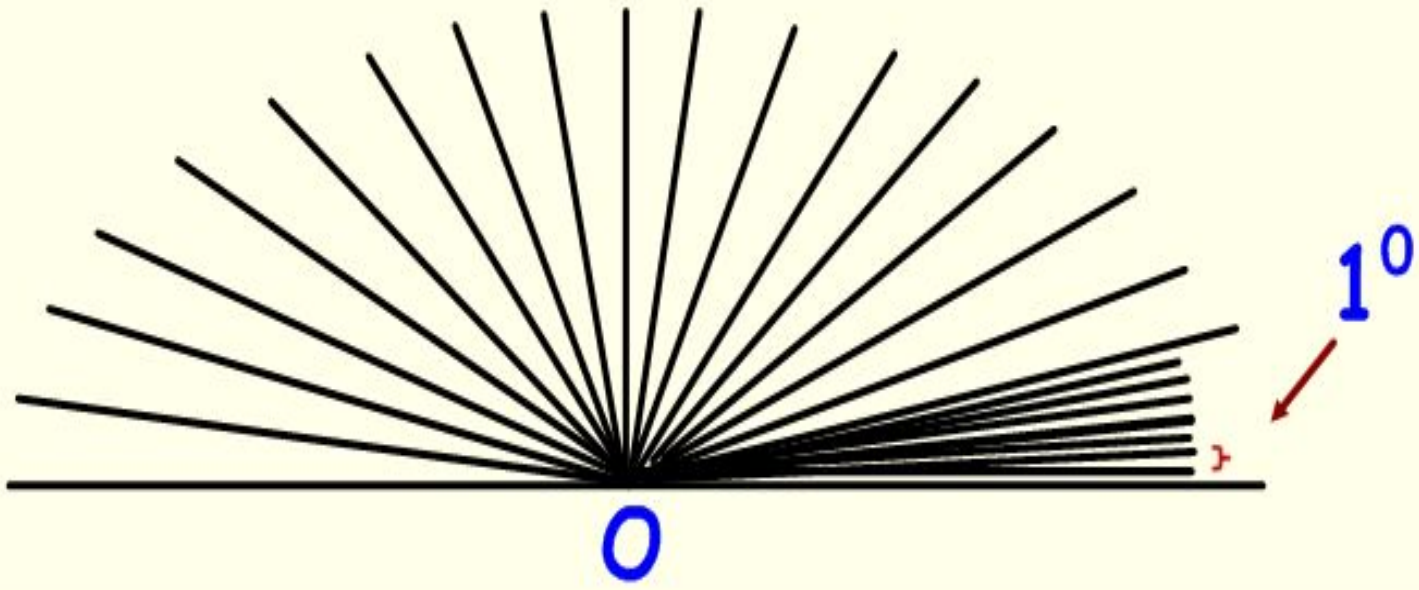

БҰРЫШТЫҢ ТҮРЛЕРІ

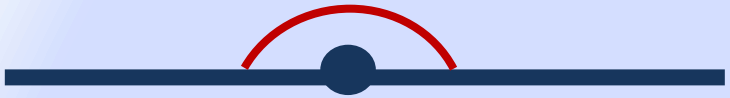

Жазыңқы

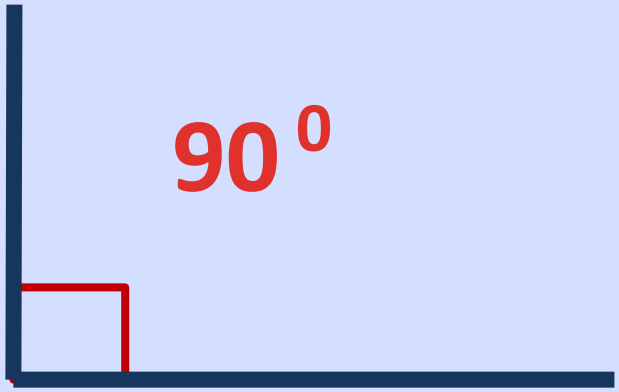

Тік

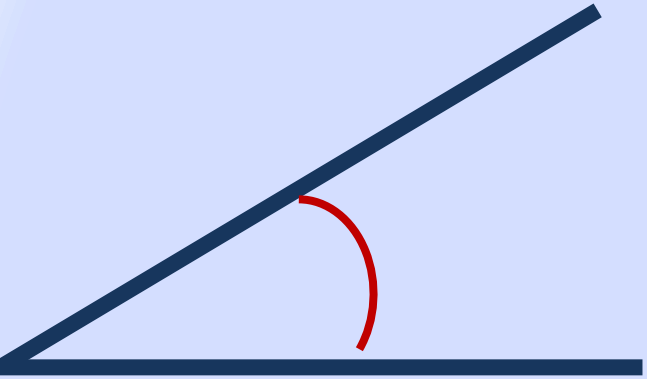

сүйір

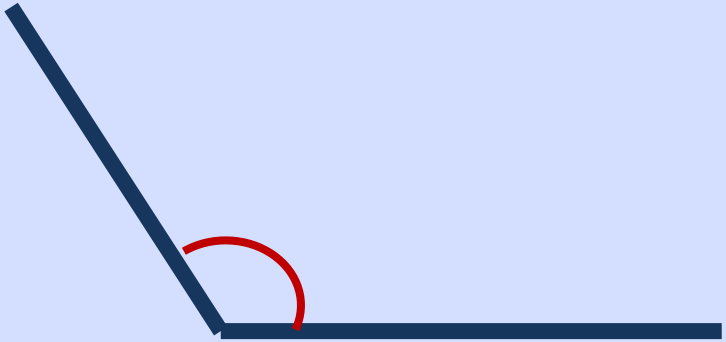

доғал

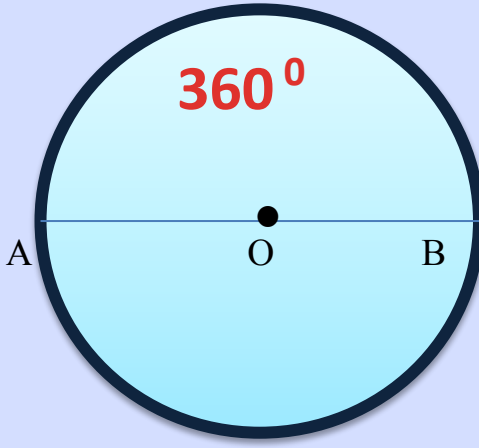

толық

ТРАНСПОРТИР

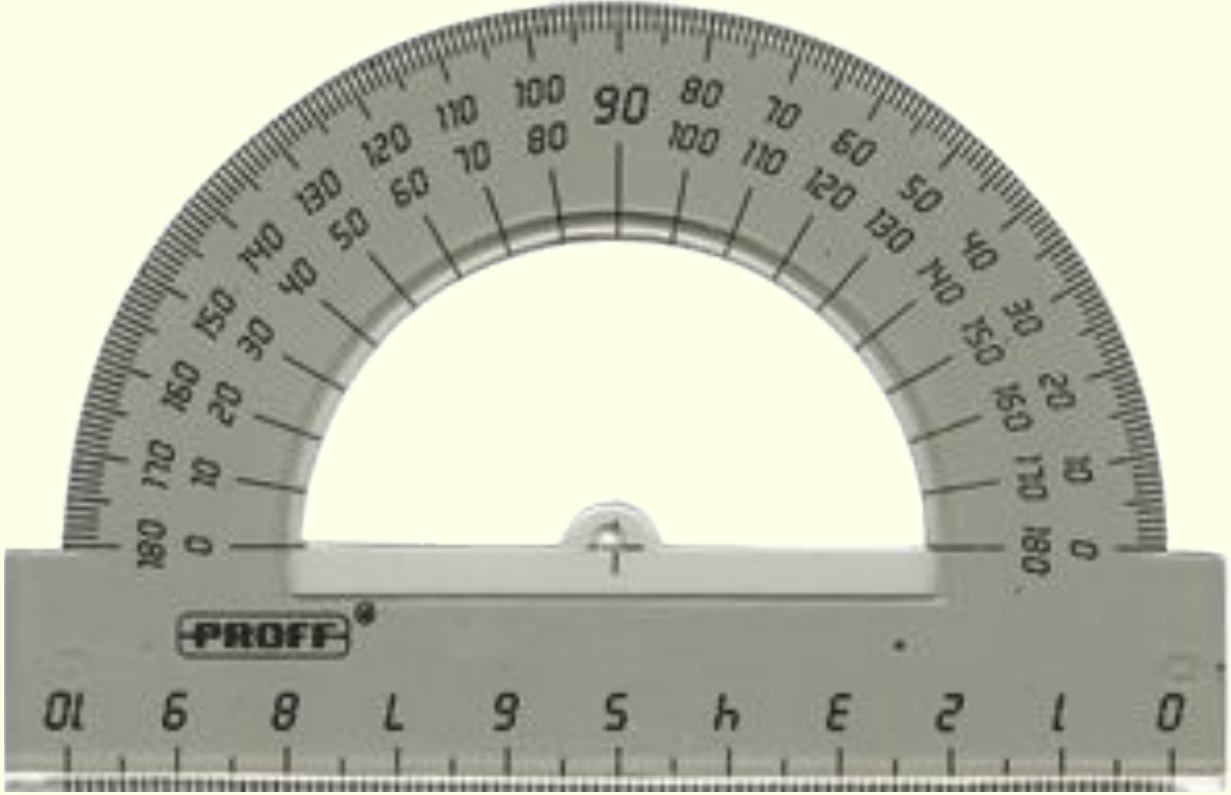

Транспортирдің түрлері

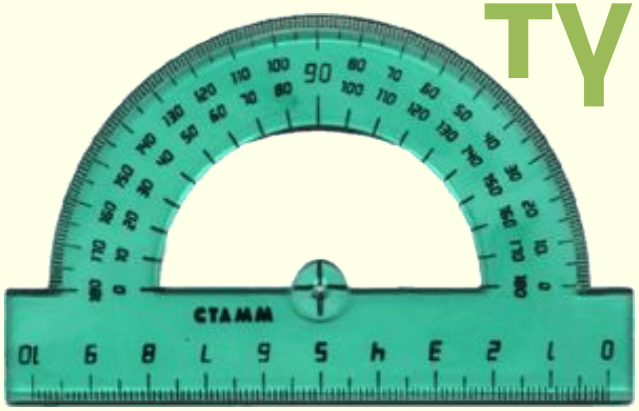

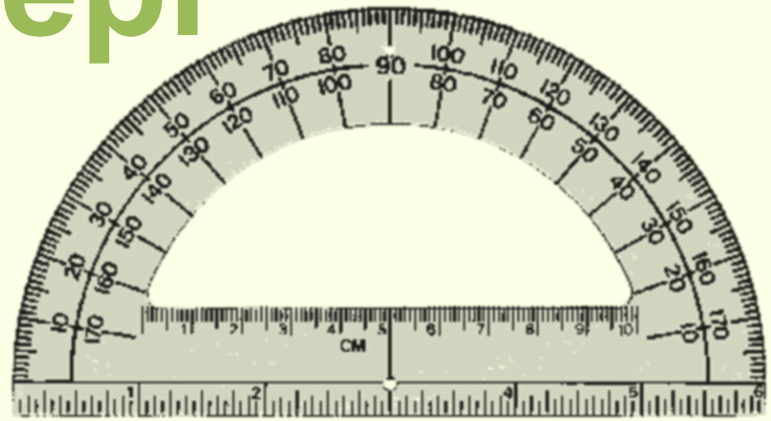

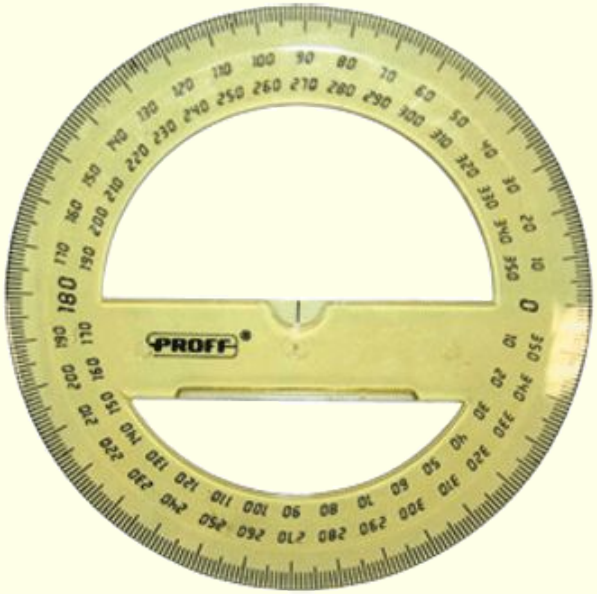

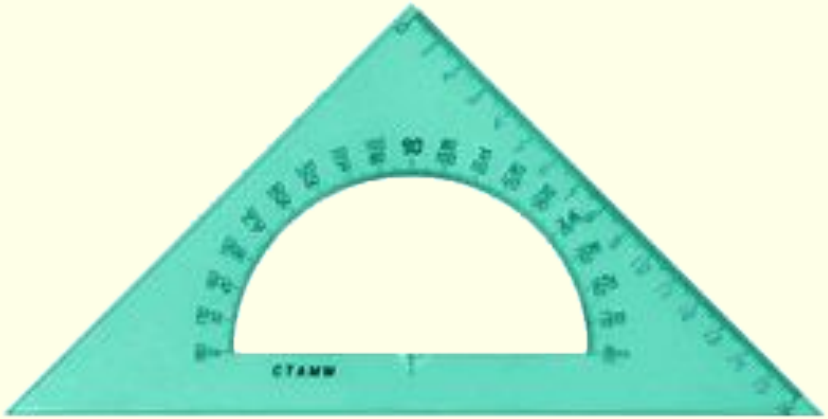

Транспортирмен бұрышты өлшеу

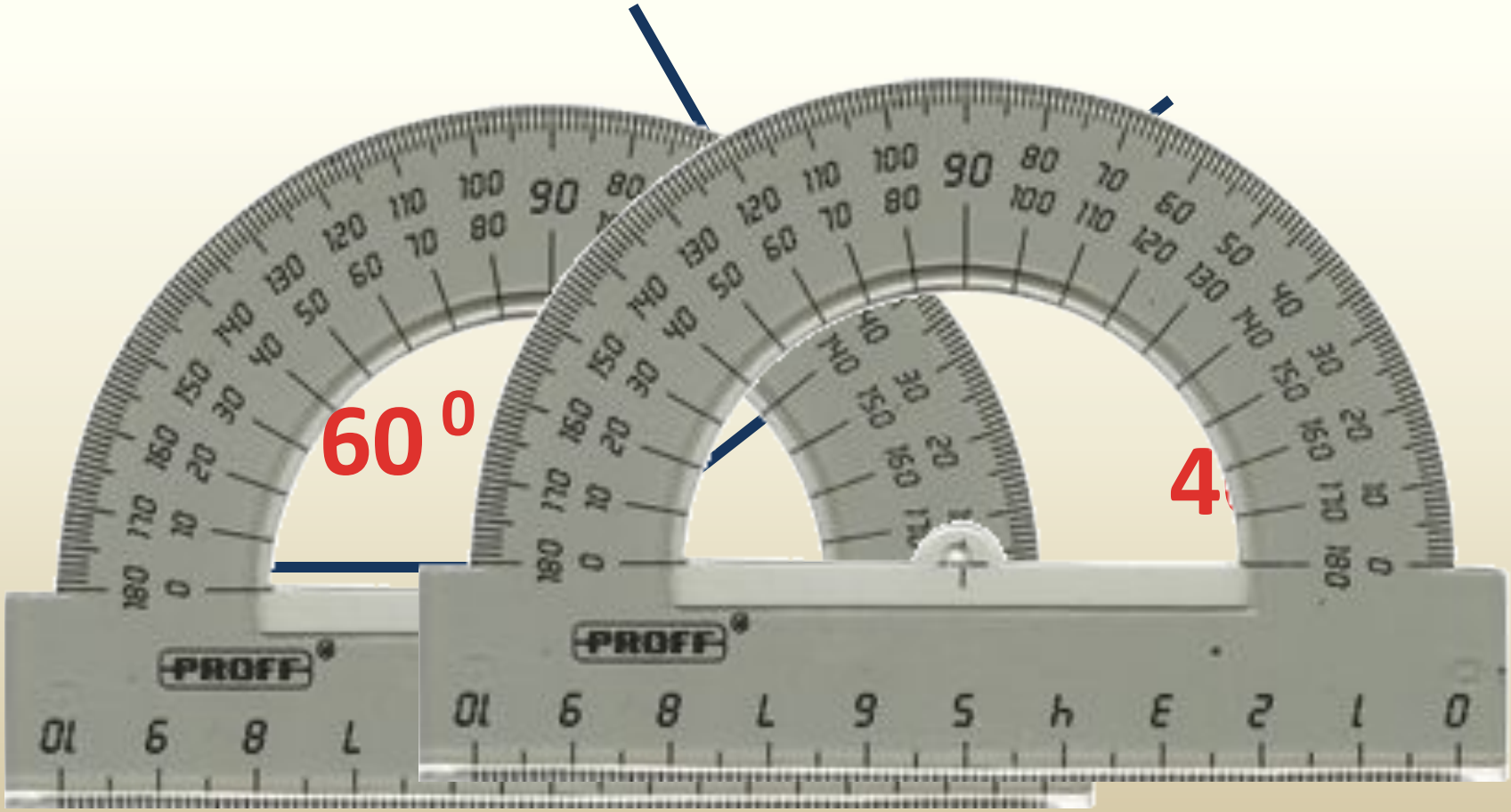

Есеп шығару

- №464
- №465
- №466
- №468

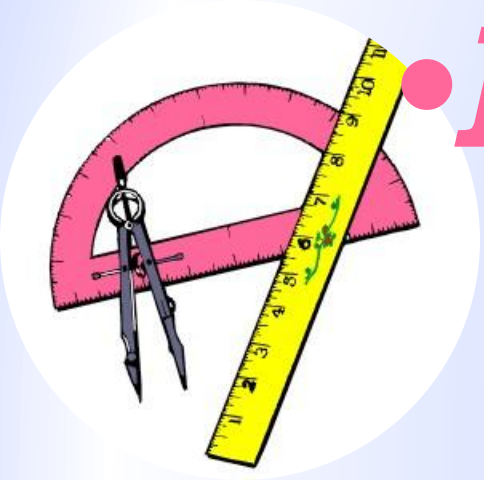

Сабақ қорытындысы

Дұрыс емес тұжырымды тап

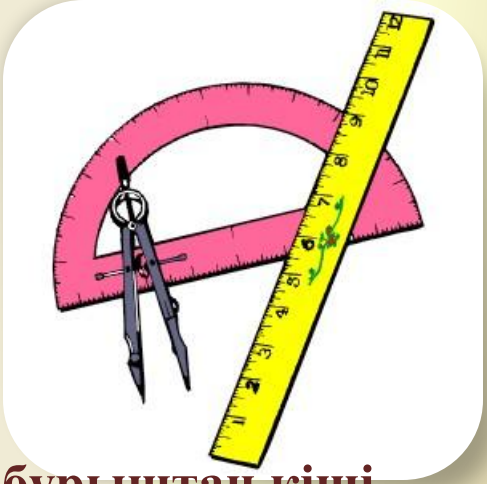

1) Бұрышты сызғыш көмегімен есептейді

2) Бұрышты транспортир көмегімен есептейді

3) Бұрыштың өлшем бірлігі - килограмм

4) Бұрыштың өлшем бірлігі - градус

5) Толық бұрыш 360° тең.

6) Жазыңқы бұрыш 180° тең.

7) Сүйір бұрыш жазыңқы бұрыштан кіші

8) Тік бұрыш 90° тең.

9) Доғал бұрыш жазыңқы бұрыштан үлкен

10) Сүйір бұрыш тік бұрыштан кіші.

11) Тік бұрыш доғал бұрыштан үлкен.

12) Доғал бұрыш тік бұрыштан үлкен, жазыңқы бұрыштан кіші.

Үй жұмысы.

№467

№470

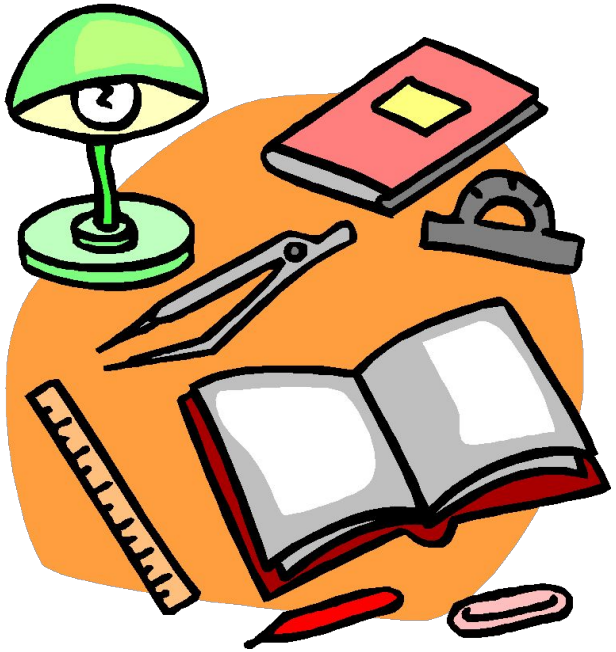