Сантиметр- единица Измерения длины стр. 66-67

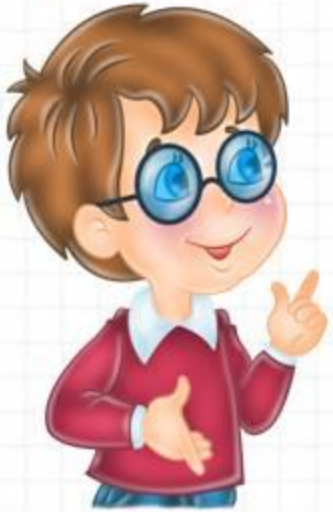

Школа России

Математика 1 класс

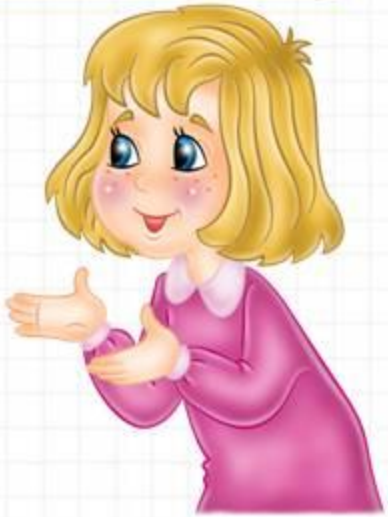

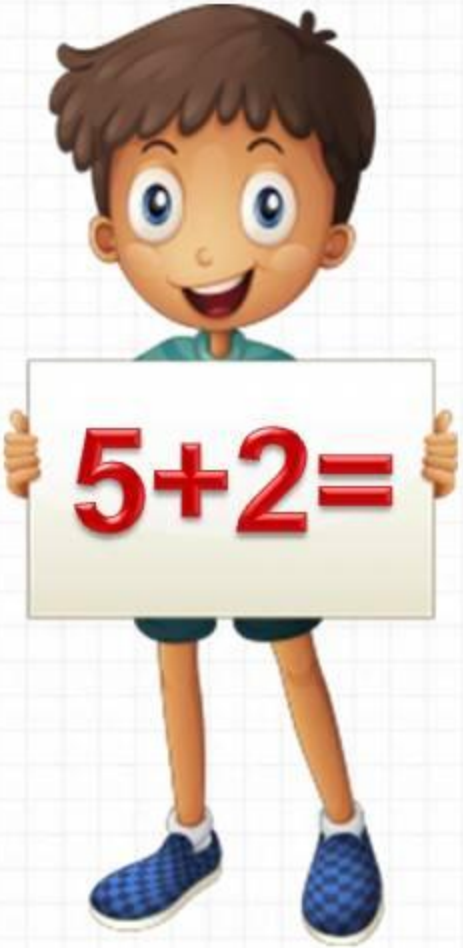

Устный счёт

Уменьши на 2 числа.

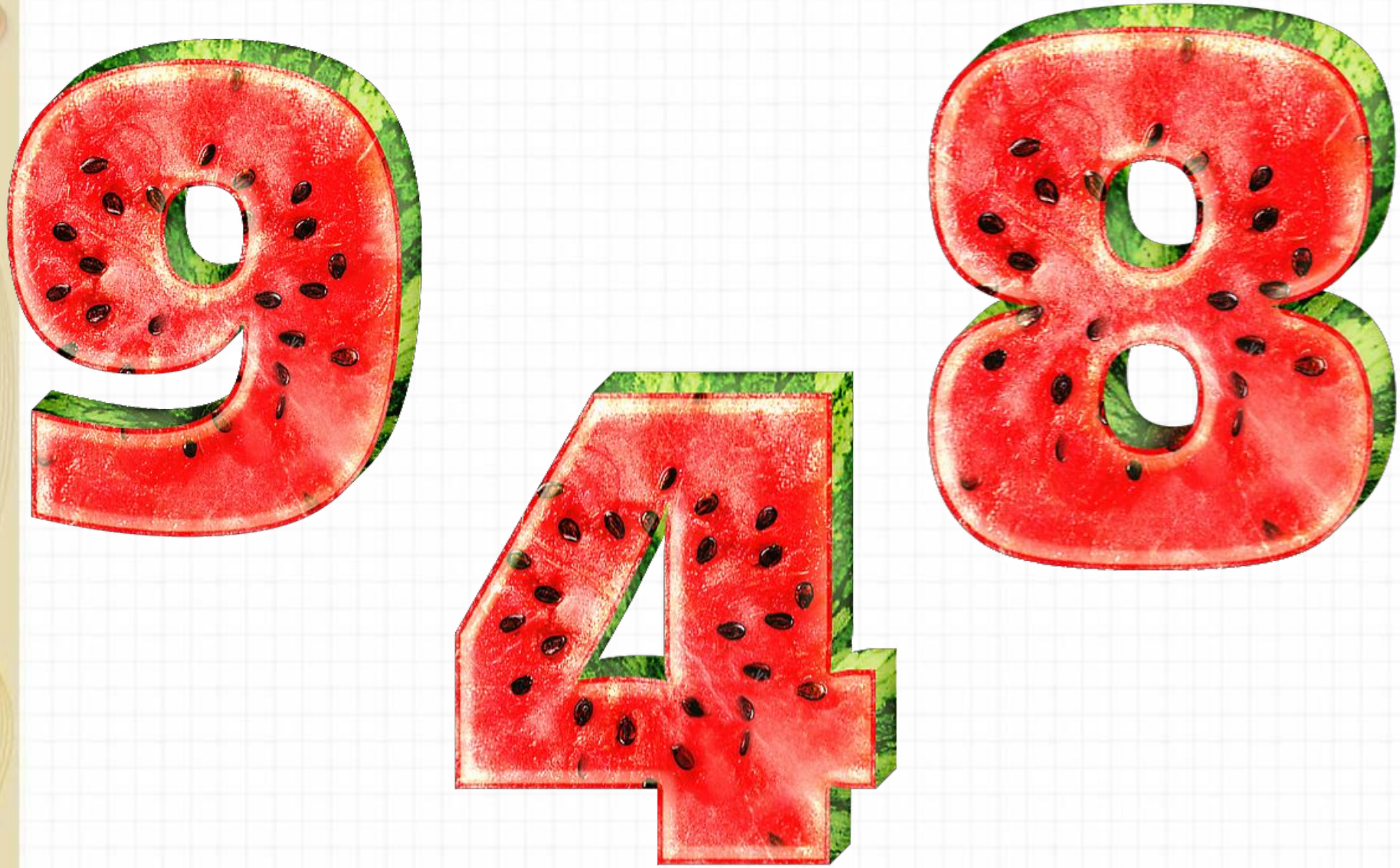

Увеличь числа на 2.

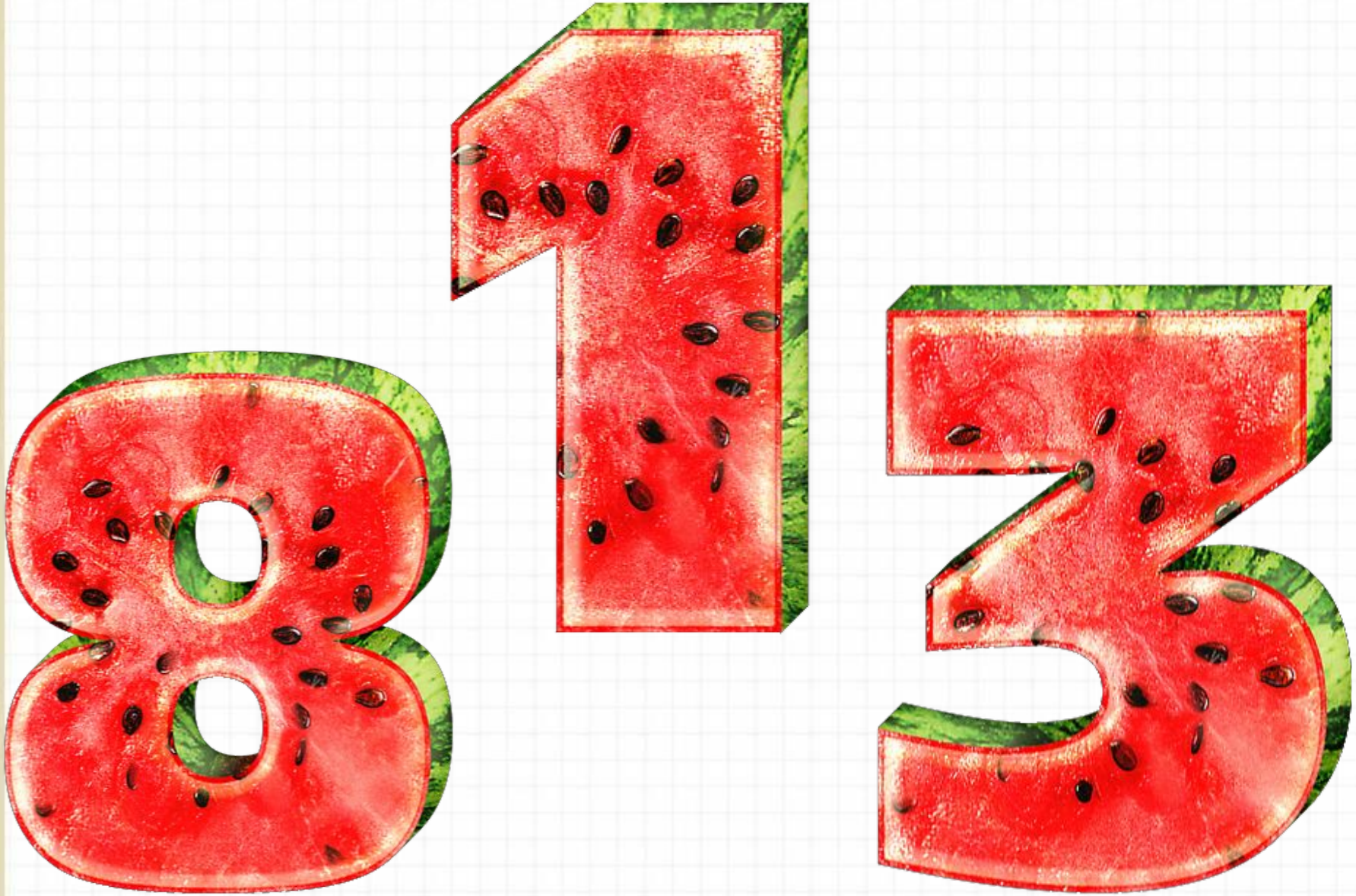

Работа по теме урока

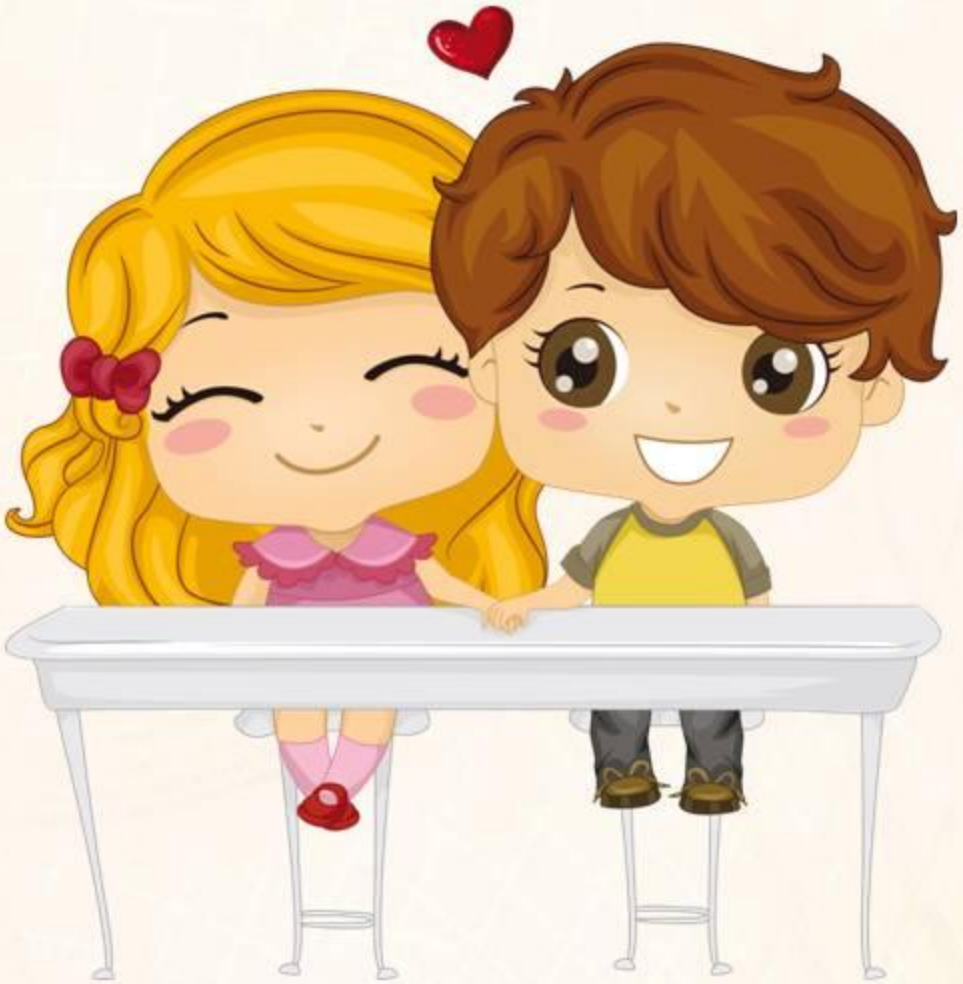

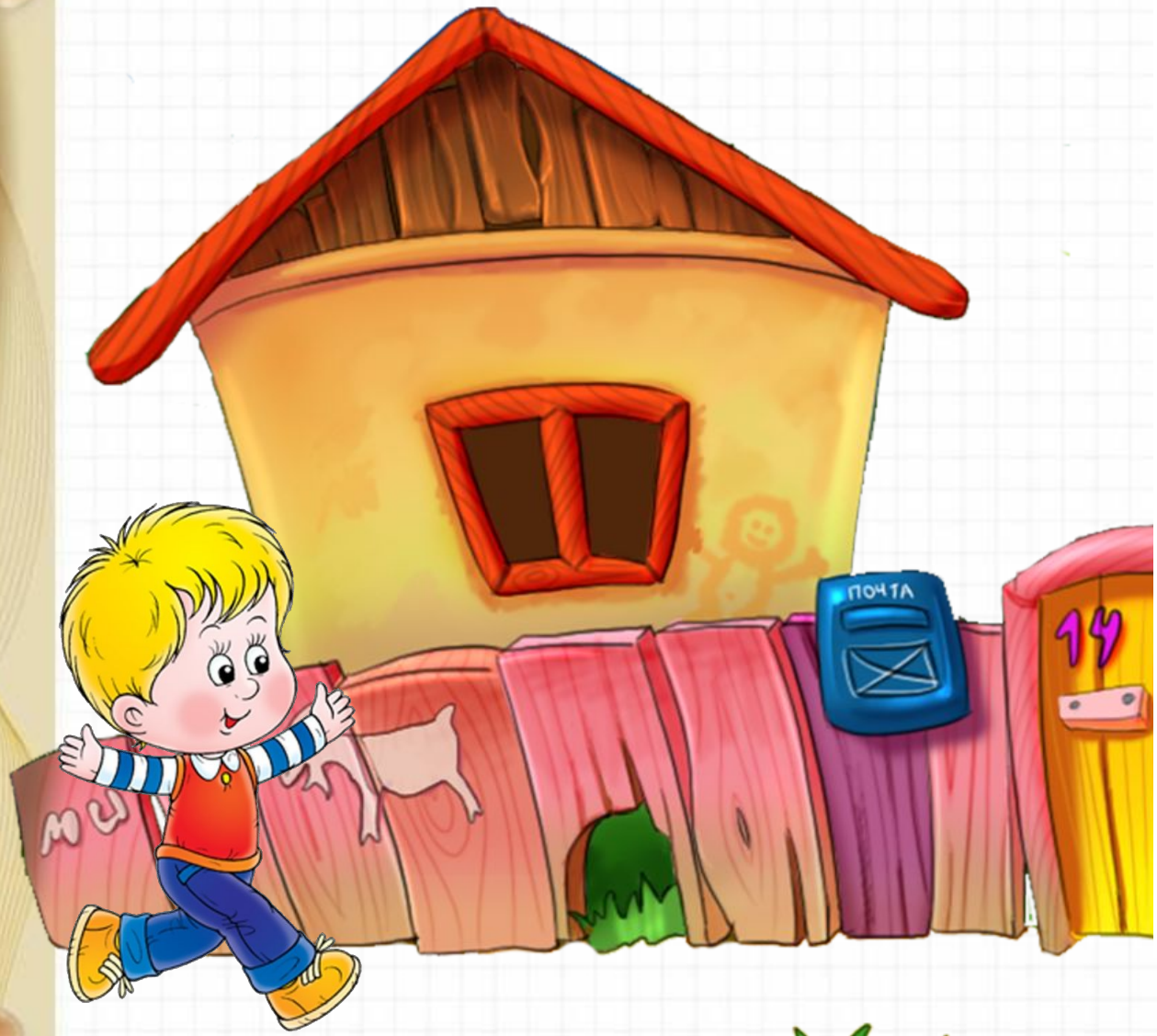
ПОЧТА
14

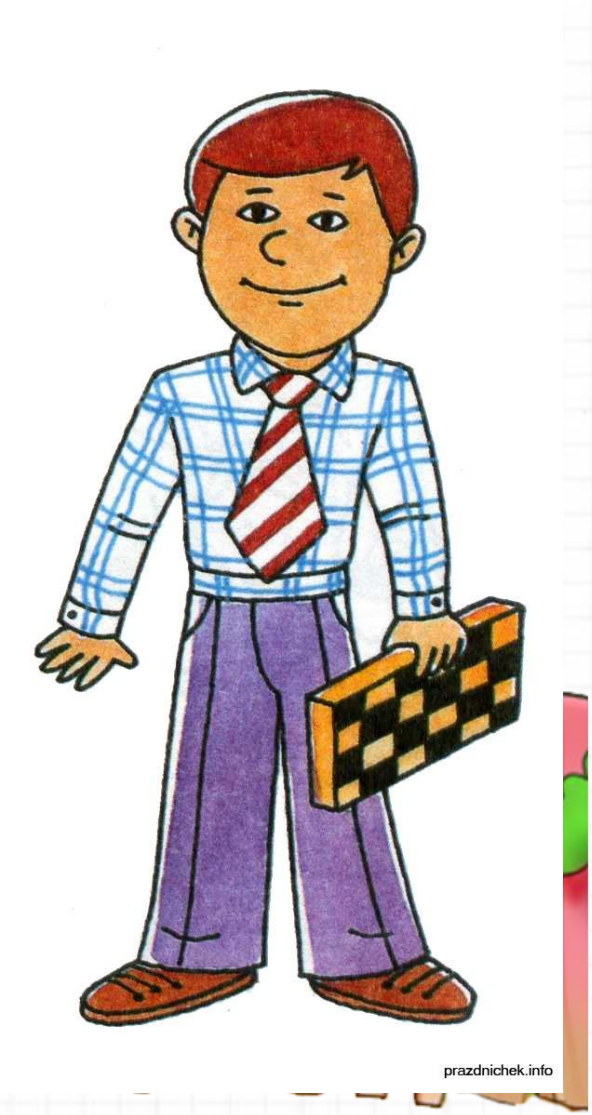
prazdnichek.info

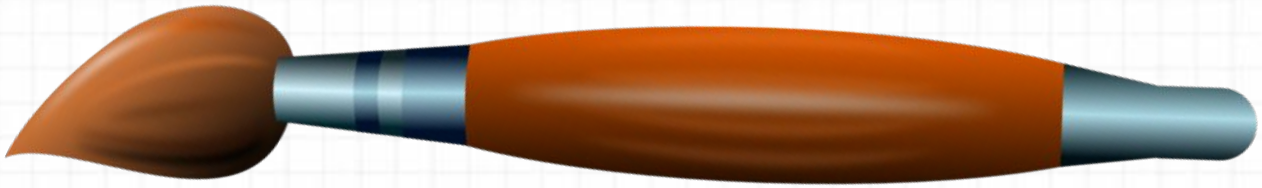

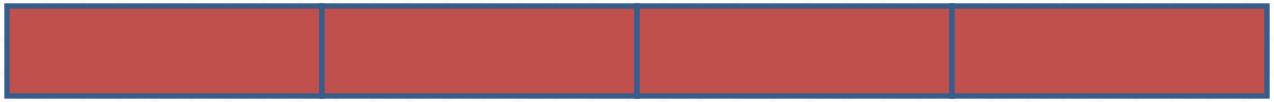

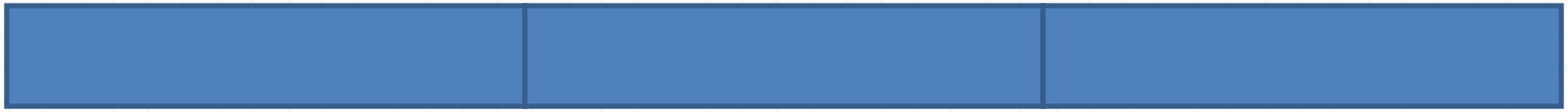

О чем будем говорить сегодня на уроке?

МЕРЫ ДЛИНЫ

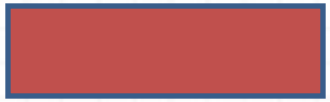

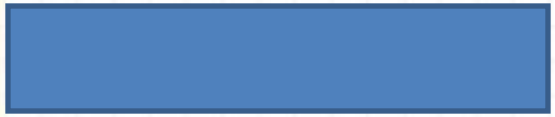

МЕРА ДЛИНЫ

Сантиметр

см

VIDEOUROKI.NET

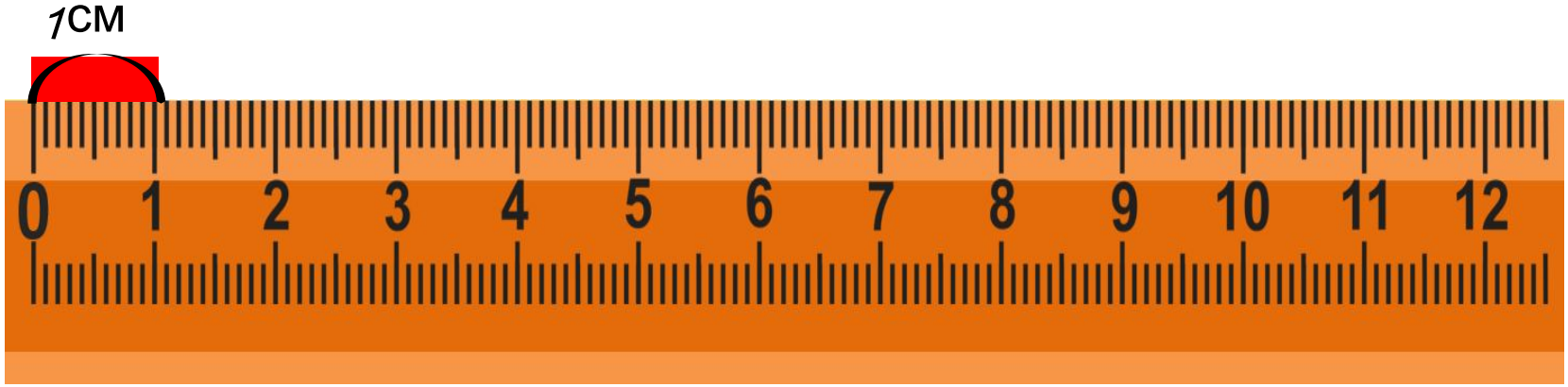

линейка

VIDEOUROKI.NET

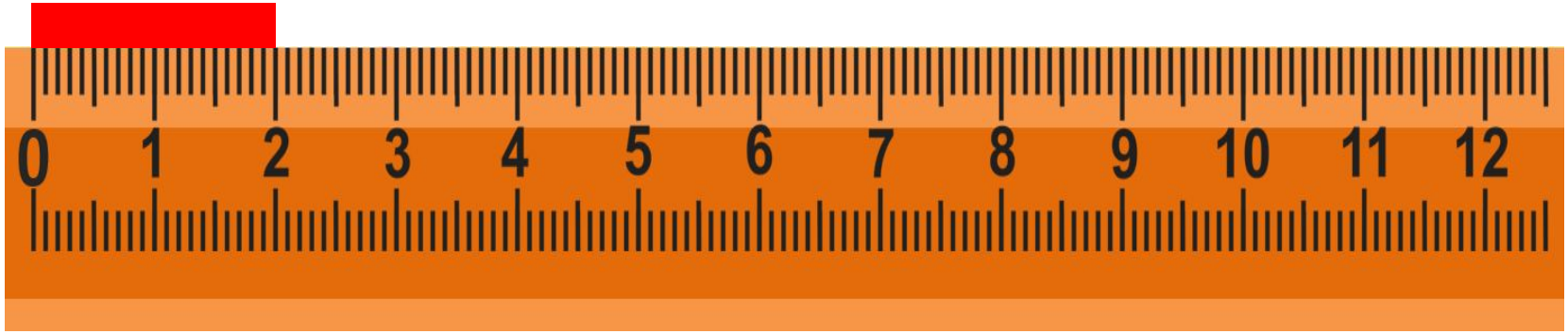

2 см

VIDEOUROKI.NET

5 см

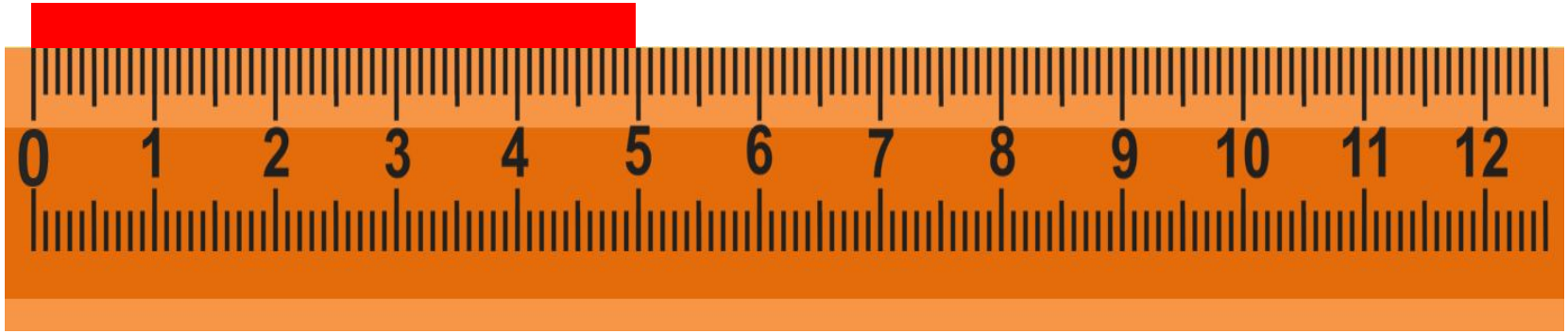

VIDEOUROKI.NET

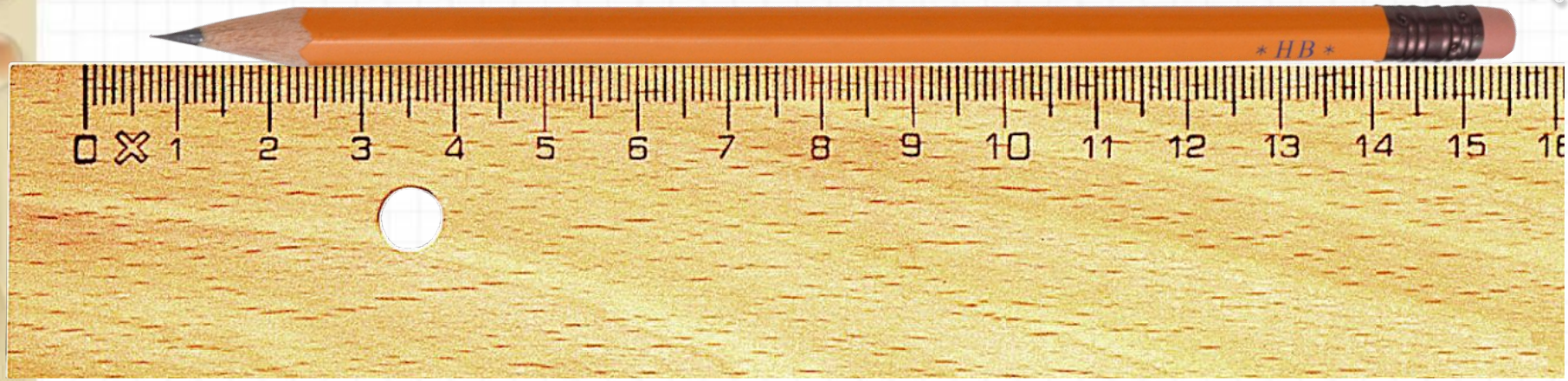

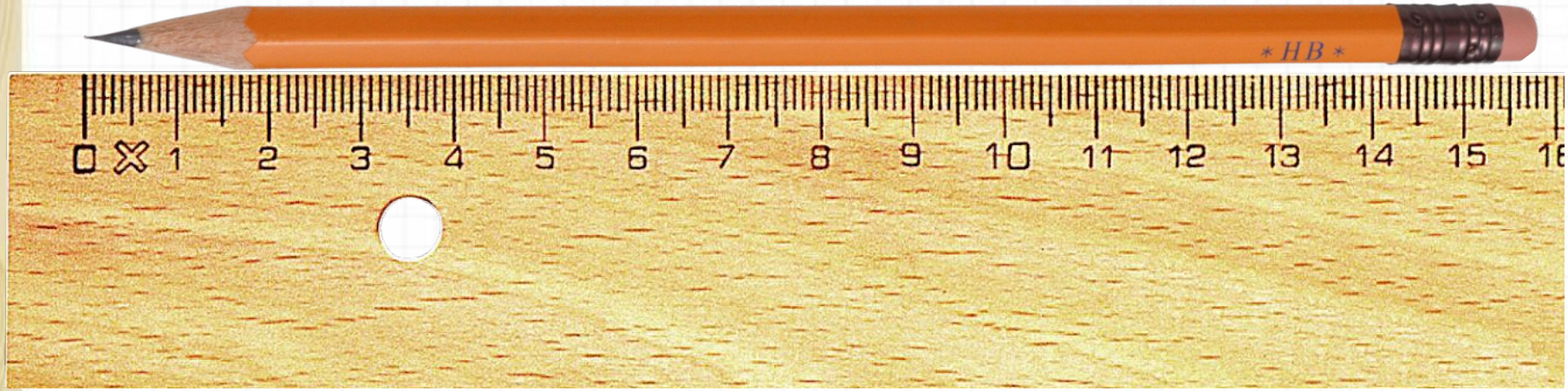

На каком рисунке карандаш измерен верно?

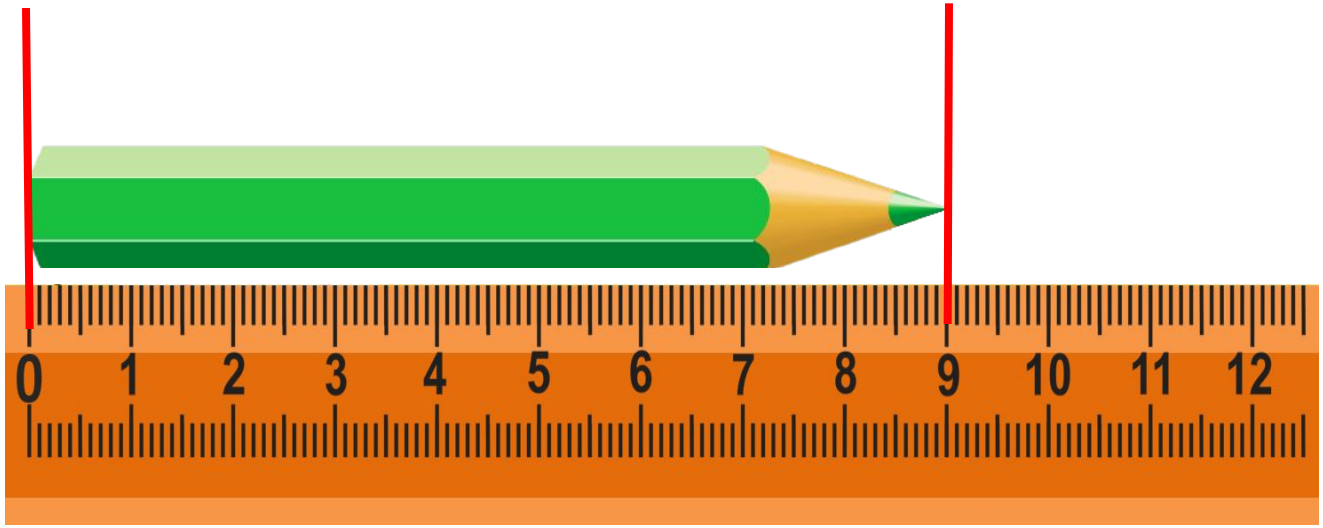

9см

VIDEOUROKI.NET

Физкультминутка

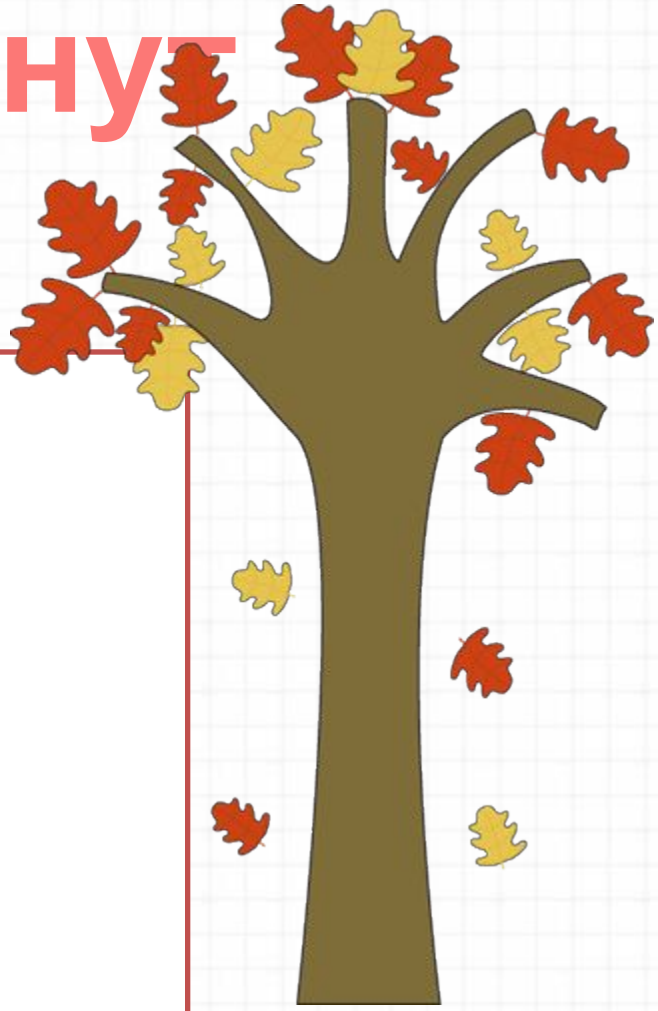

Лист сорвался и летит,
Тихо в воздухе кружит.
Он всё ниже, ниже, ниже.
Всё к земле он ближе, ближе.
Только дунет ветерок
Лист поднимется с дорог.
Будет дуть осенний ветер,
Будет лист кружить на свете.

Работа по учебнику

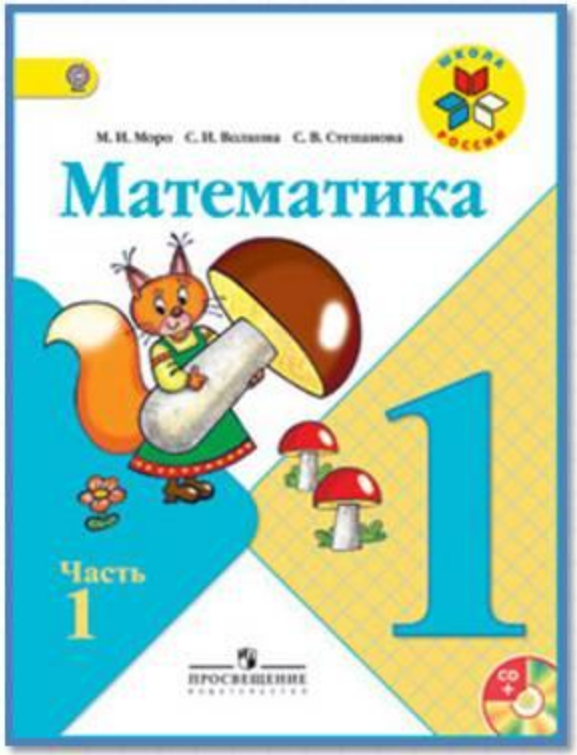

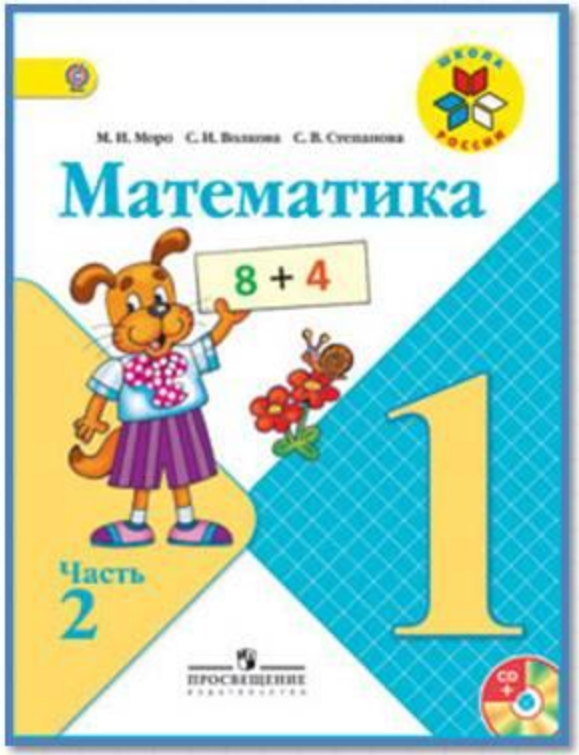

стр. 66

Сантиметр

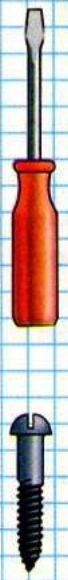

ИЗМЕРЬ ДЛИНУ:

Будем учиться измерять отрезки в сантиметрах (при числах: 1 *см*, 5 *см*) и чертить отрезки заданной длины.

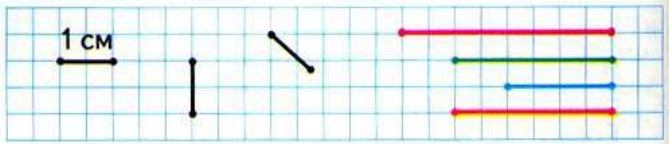

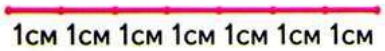

☐ см

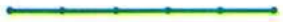

☐ см

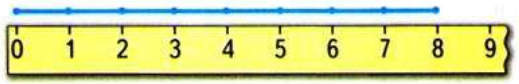

☐ см

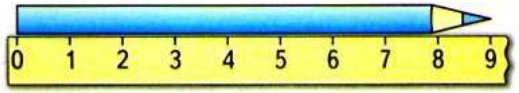

☐ см

Измерь длины предметов в сантиметрах.

У Коли 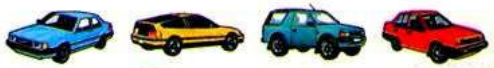

и 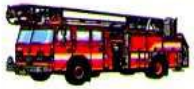 .

Сколько всего машинок у Коли?

Спиши, вставляя пропущенные числа.

10, , ,7, ,5, , ,2, . 8, ,6,5, , ,2, .

,2, , ,5, ,7, ,9, . 7,6,5, , , ,1.

Будем учиться измерять отрезки в сантиметрах (при числах: 1 *см*, 5 *см*) и чертить отрезки заданной длины.

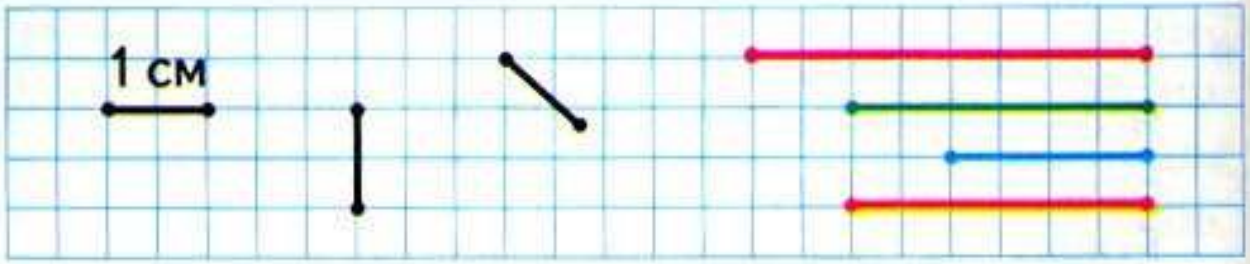

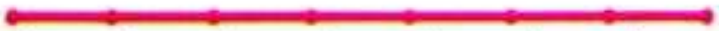

1см 1см 1см 1см 1см 1см 1см

☐ см

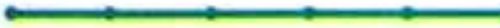

☐ см

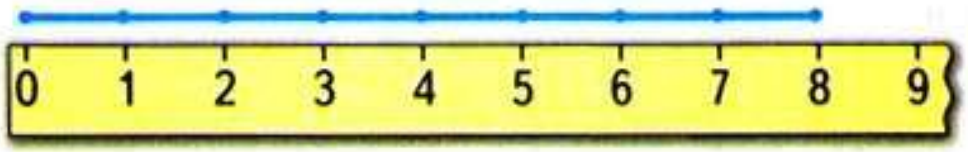

☐ см

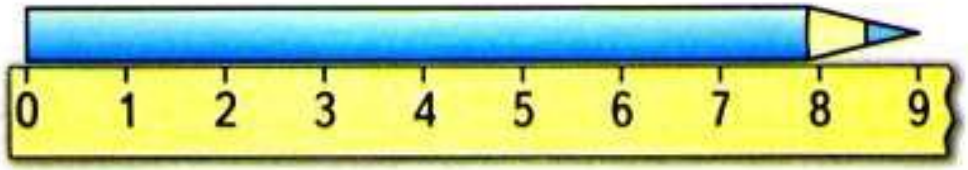

☐ см

Измерь длины предметов в сантиметрах.

У Коли 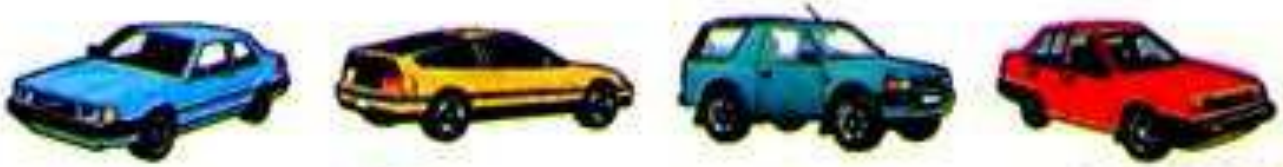

и 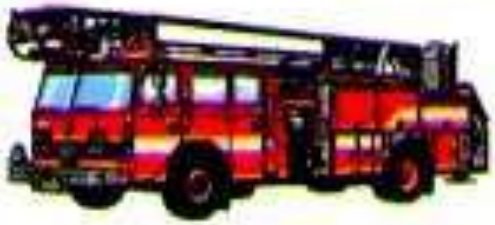 .

Сколько всего машинок у Коли?

Спиши, вставляя пропущенные числа.

10, , ,7, ,5, , ,2, . 8, ,6,5, , ,2, .

,2, , ,5, ,7, ,9, . 7,6,5, , , ,1.

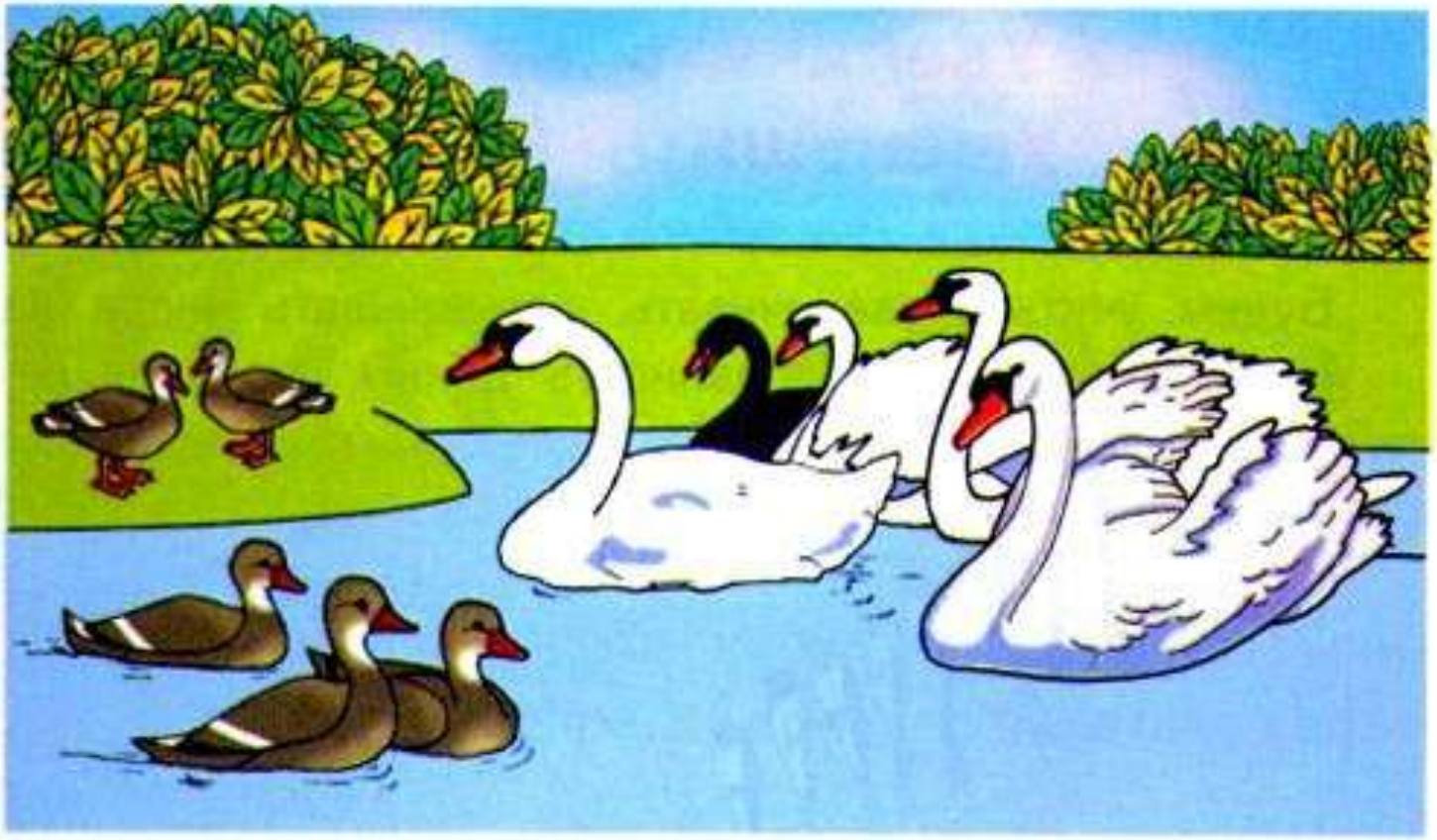

3 + □ = □ 5 − □ = □ 5 − □ = □

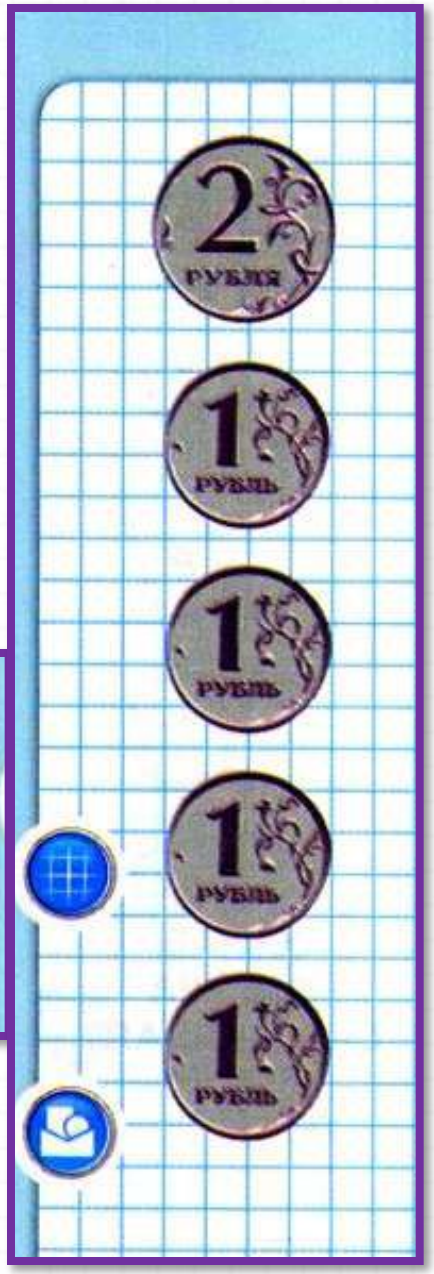

У Оли было 5 монет. Она истратила 3 р. Сколько рублей осталось у Оли? Сколько монет у неё могло остаться?

Работа в тетради

стр. 24

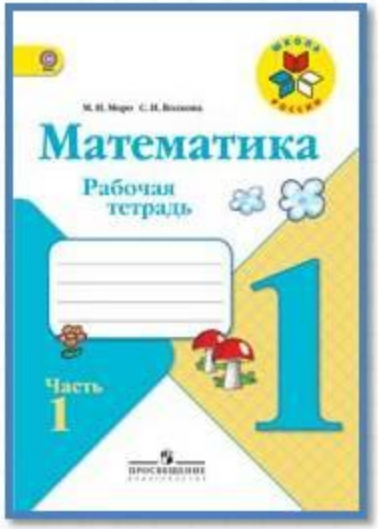

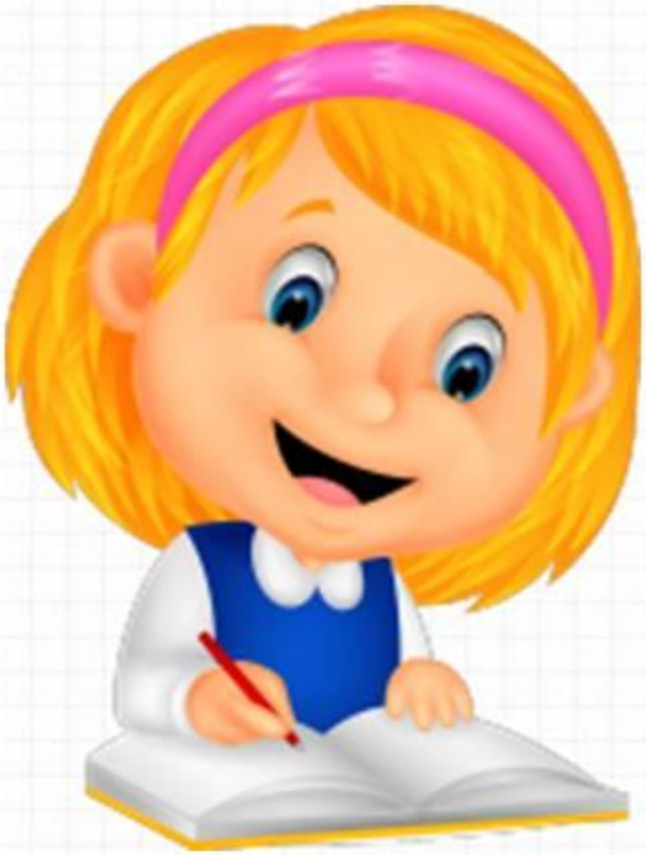

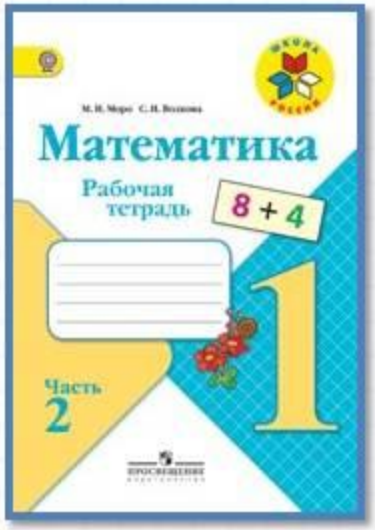

Сантиметр

- Закрась кружки с номерами отрезков, которыми можно обозначить красный и зелёный карандаши.

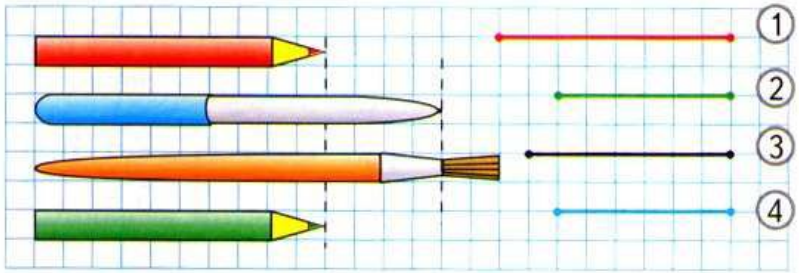

- Запиши длину каждого отрезка.

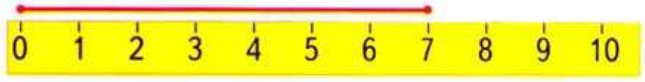

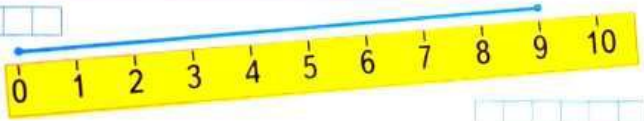

- С помощью линейки измерь на рисунке и запиши длину карандаша и длину счётной палочки.

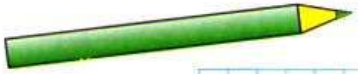

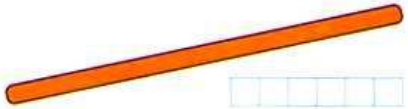

- Продолжи узор.

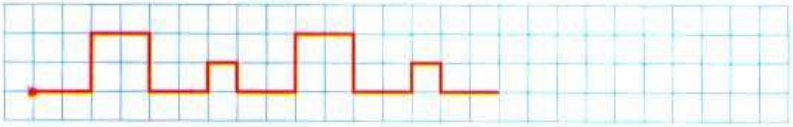

Сантиметр

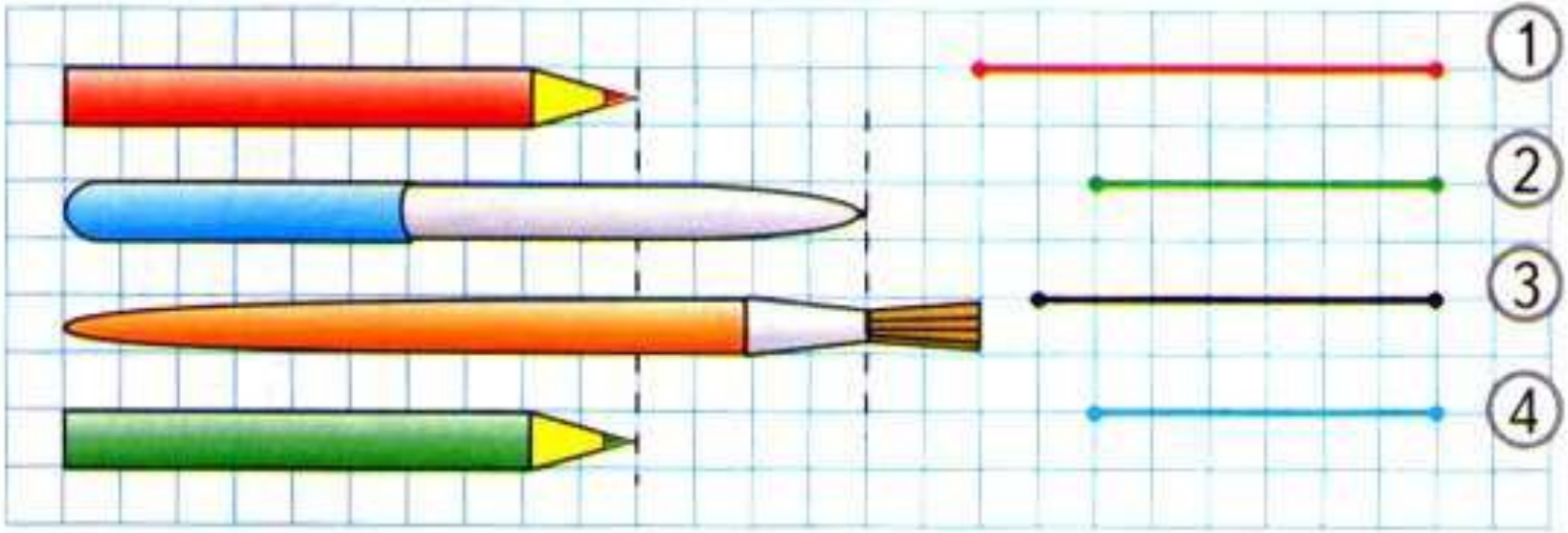

- Закрась кружки с номерами отрезков, которыми можно обозначить красный и зелёный карандаши.

Домашнее задание: **рабочая тетрадь стр.24**

- Запиши длину каждого отрезка.

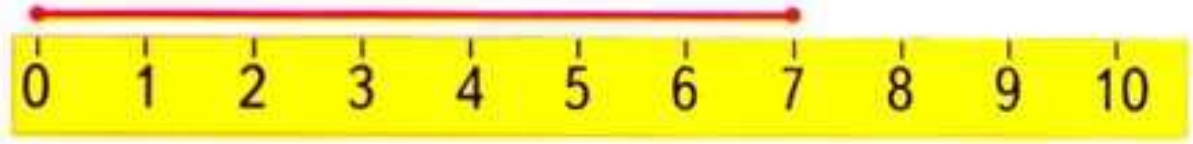

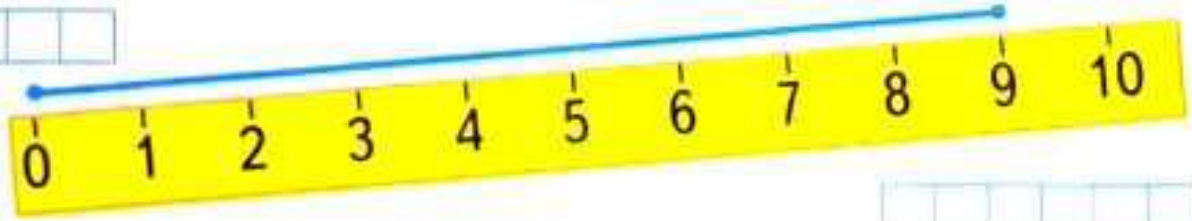

- С помощью линейки измерь на рисунке и запиши длину карандаша и длину счётной палочки.

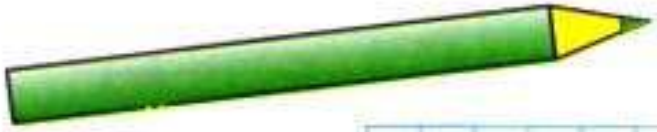

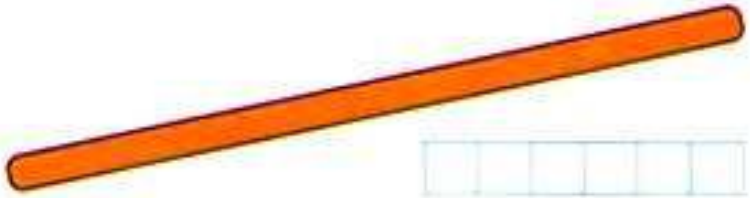

- Продолжи узор.

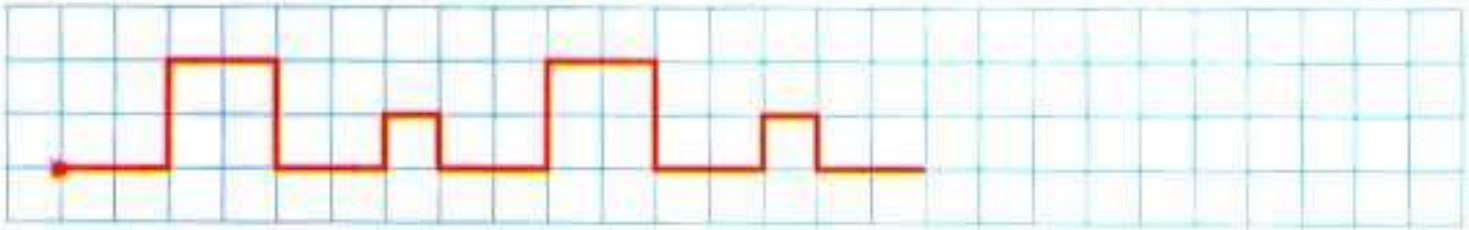

Задания на смекалку

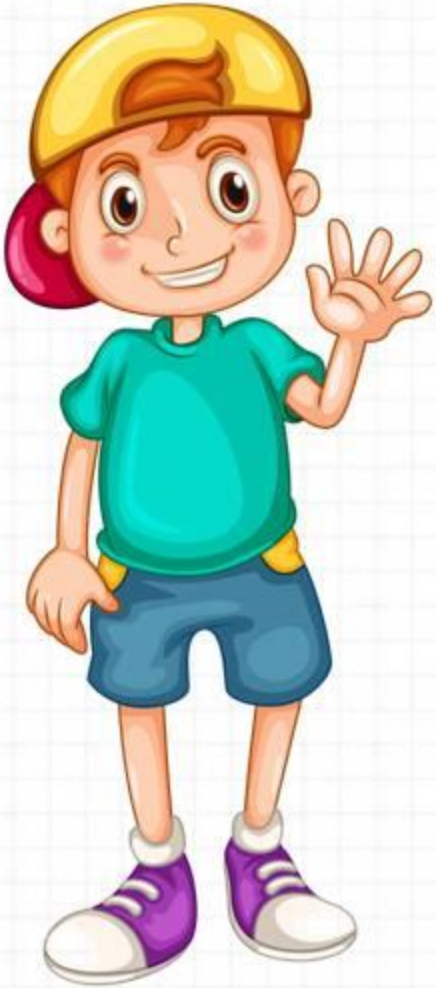

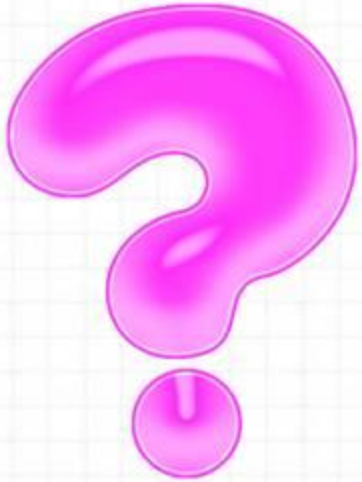

Отгадай ребус.

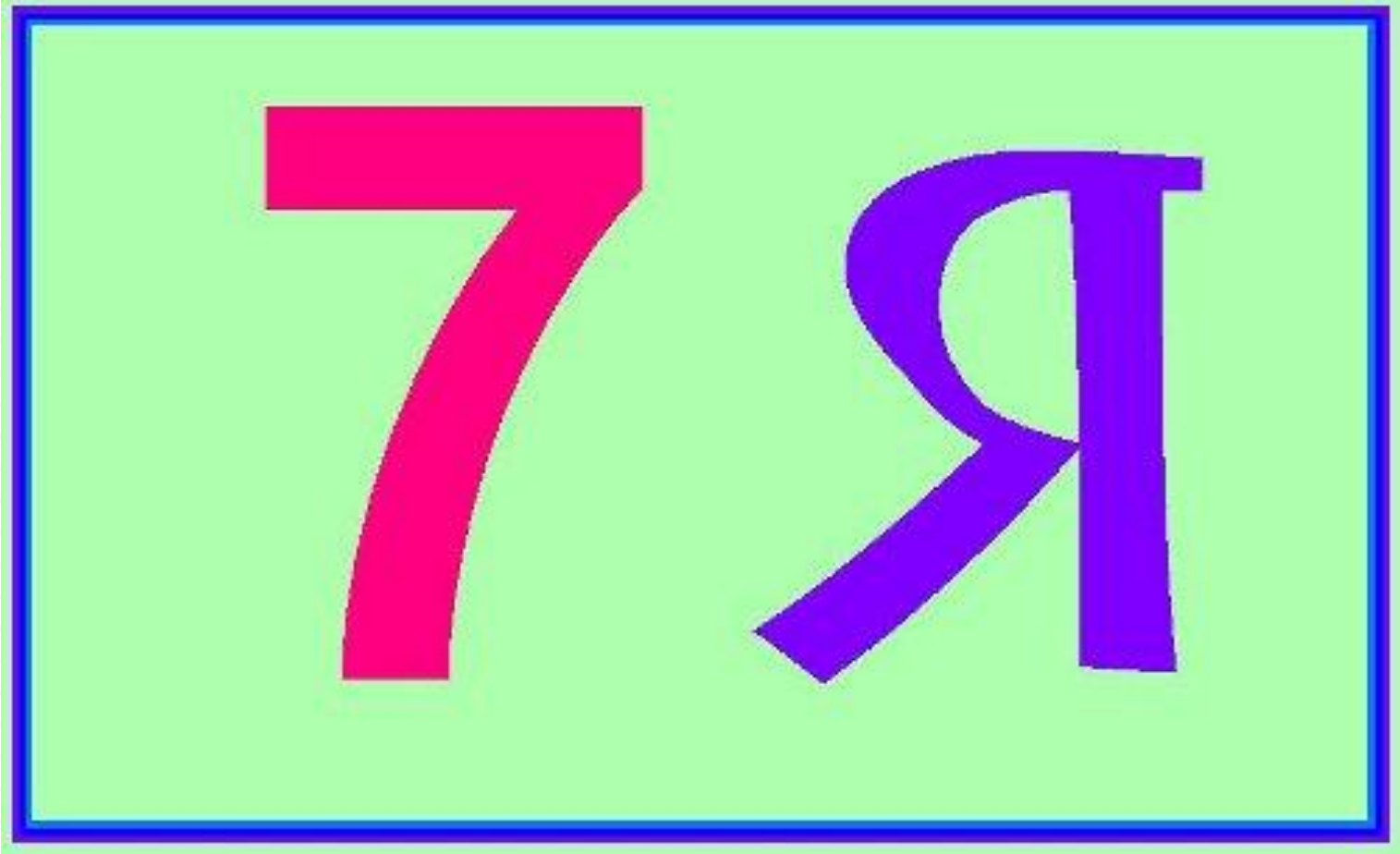

СЕМЬ

100 ЯНКА

СТОЯНКА

Рефлексия

- Что нового мы узнали на уроке?
- С какой величиной мы сегодня познакомились?
- Какой инструмент нам помогает измерить длину?
- С какой мерой измерения длины мы познакомились?
- Скажите, кому было трудно на уроке? Кто испытывал трудности?

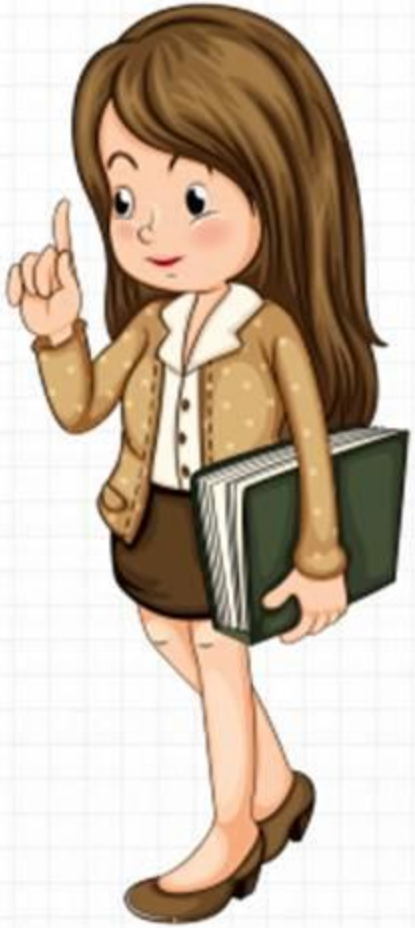

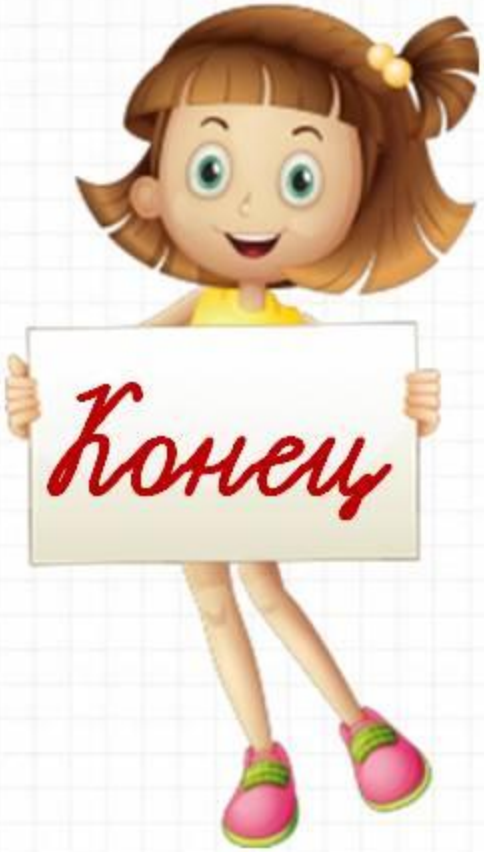
Конец