





СКОЛЬКО КОНЦОВ У ТРЕХ ПАЛОК?



An illustration of four children and a cat. Three children (two girls and one boy) are peeking over a large, light-yellow, rounded rectangular sign. The boy in the center has his right hand raised. A small yellow cat is visible behind the sign. A fourth child is peeking from the bottom left corner, holding a large red number '6' that has a face and legs.

Число ШЕСТЬ в Стране
геометрических фигур.


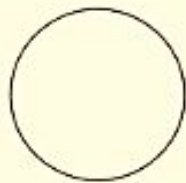

ПОДГОТОВКА к РАБОТЕ в ТЕТРАДИ




РАБОТА В ТЕТРАДИ



9 Что напоминает каждая фигура? Дорисуй её, чтобы получилась картинка.






10

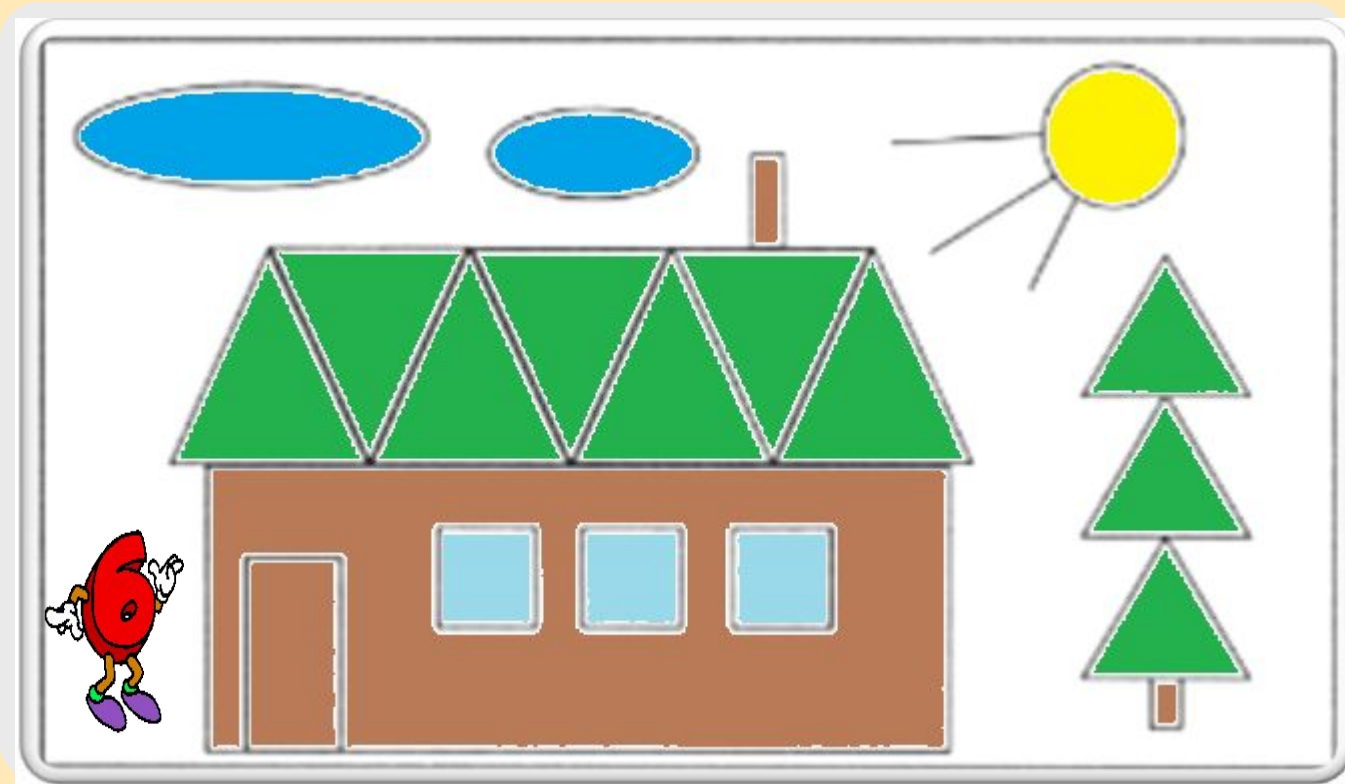
Соедини линиями разных цветов одинаковые по форме предметы.





ИГРА «БЫВАЕТ - НЕ БЫВАЕТ»






$$3 + 3 =$$

$$6 - 2 =$$

$$2 + 3 =$$


$$6 - 4 =$$

$$2 + 1 =$$



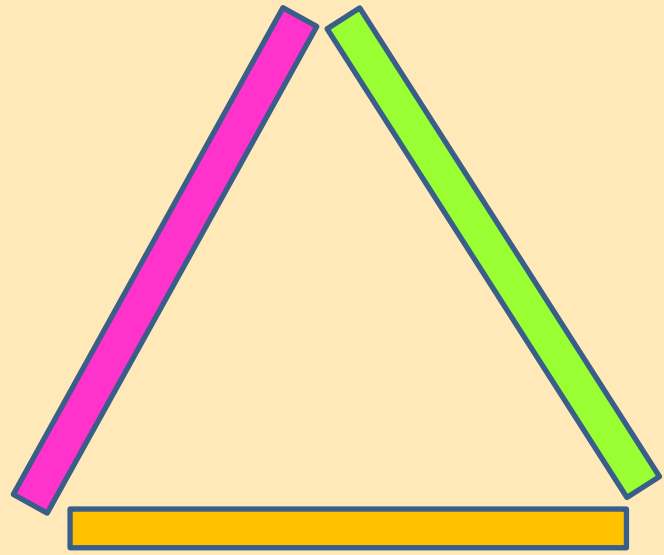
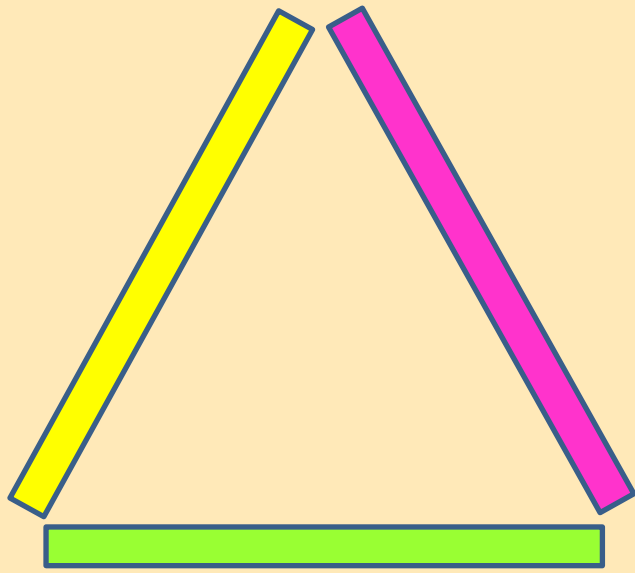

12


Малыш подарил Карлсону три одинаковых торта. Какие фигуры недорисованы? Дорисуй их и раскрась торты одинаково.



РАБОТА С ПАЛОЧКАМИ







ФИЗМИНУТКА

