«Площади круга»

Формулы вычисления площади круга и его частей

$$S = \pi R^2$$

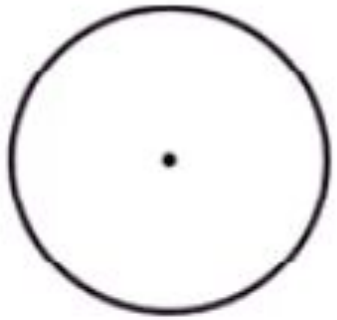

$$S = \frac{\pi R^2}{360^0} \cdot \alpha$$

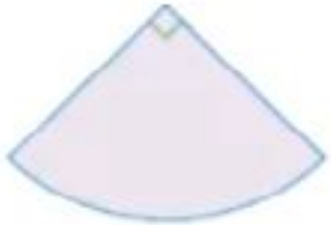

Пример 1.

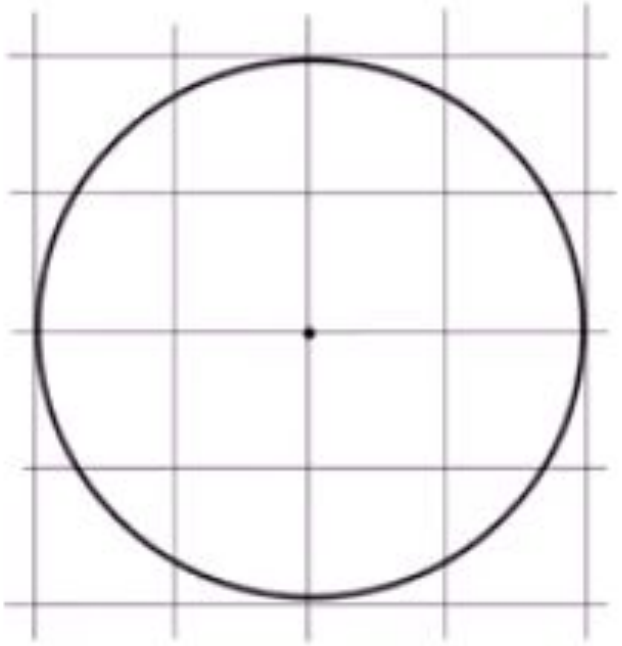

Вычислите площадь круга. В бланк ответов запишите величину $\frac{S}{\pi}$

сторона клетки – *1 см*

Пример 2.

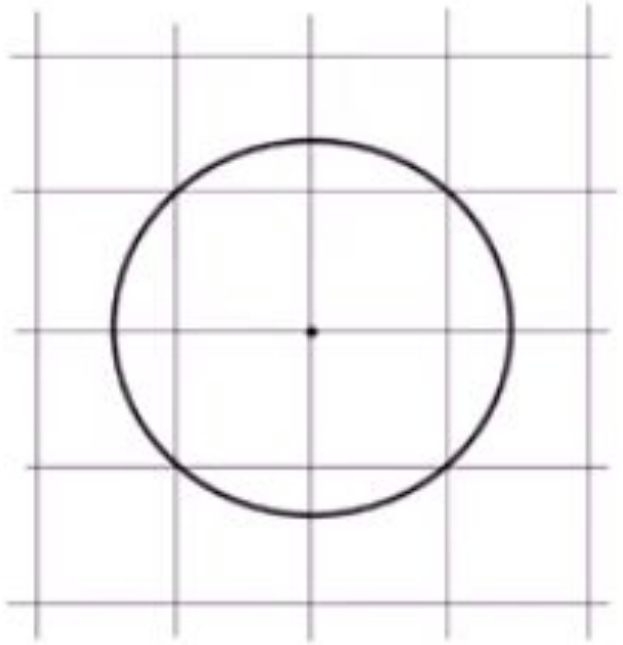

Вычислите площадь круга. В бланк ответов запишите величину $\frac{S}{\pi}$

сторона клетки – *1 см*

Пример 3.

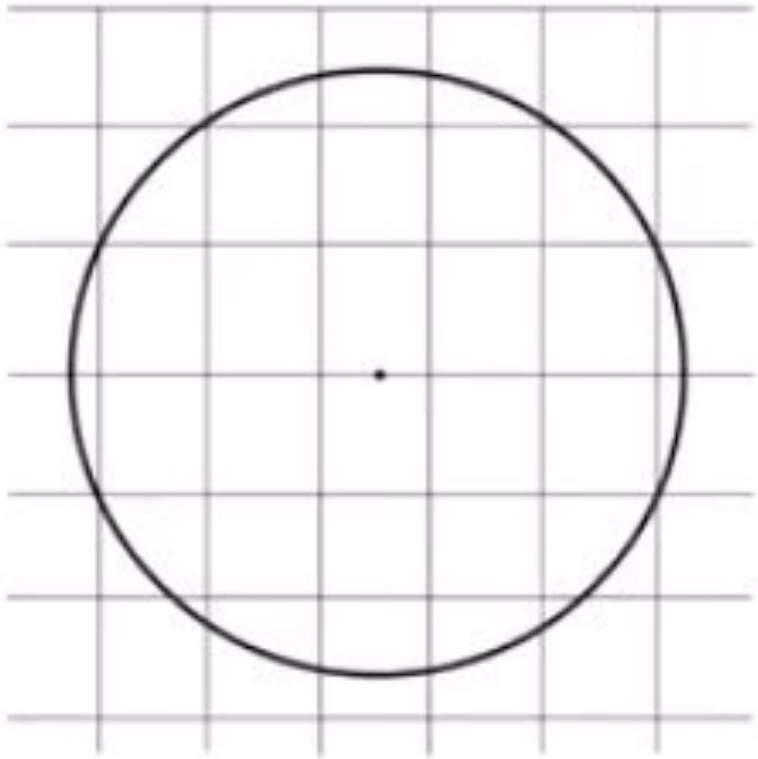

Вычислите площадь круга. В бланк ответов запишите величину $\frac{S}{\pi}$

сторона клетки – *1 см*

Пример 4.

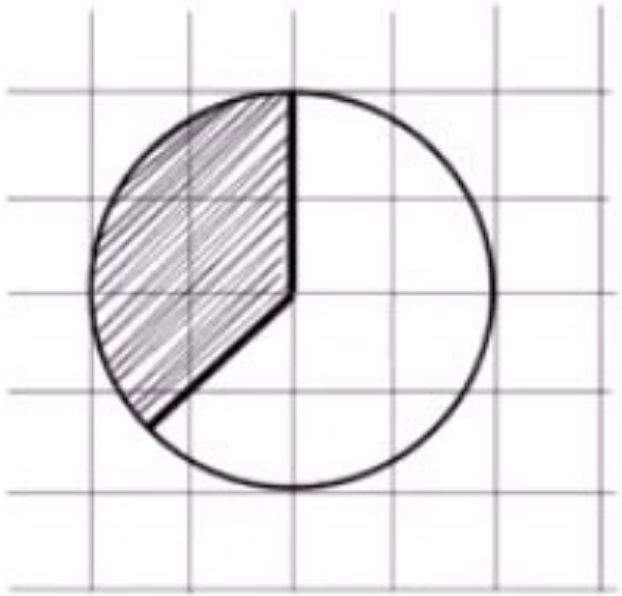

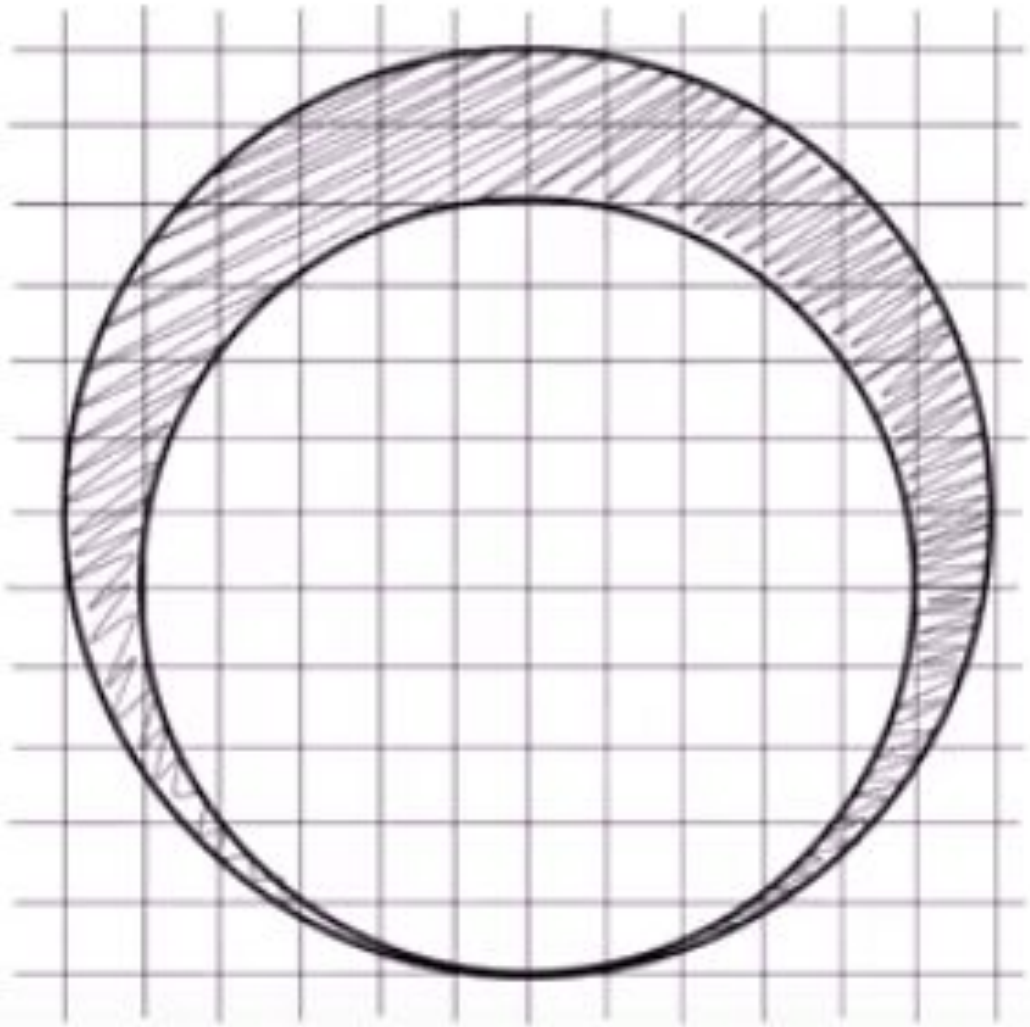

Площадь круга равна *48*. Найти площадь его заштрихованной части.

Пример 5.

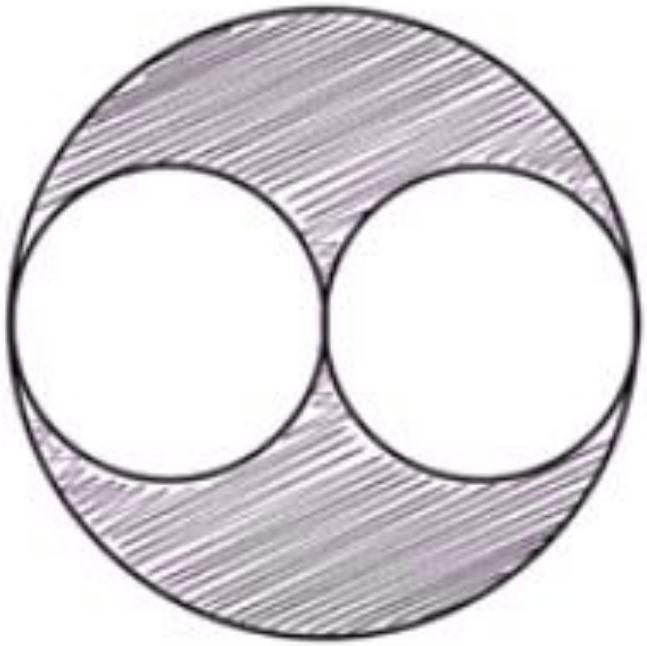

На клетчатой бумаге нарисовано два круга. Площадь внутреннего круга равна *16*. Найдите площадь заштрихованной фигуры.

Пример 6. Из круга, площадь которого равна *6*, вырезали два круга в два раза меньше радиусом. Найдите площадь оставшейся части.

Пример 7.

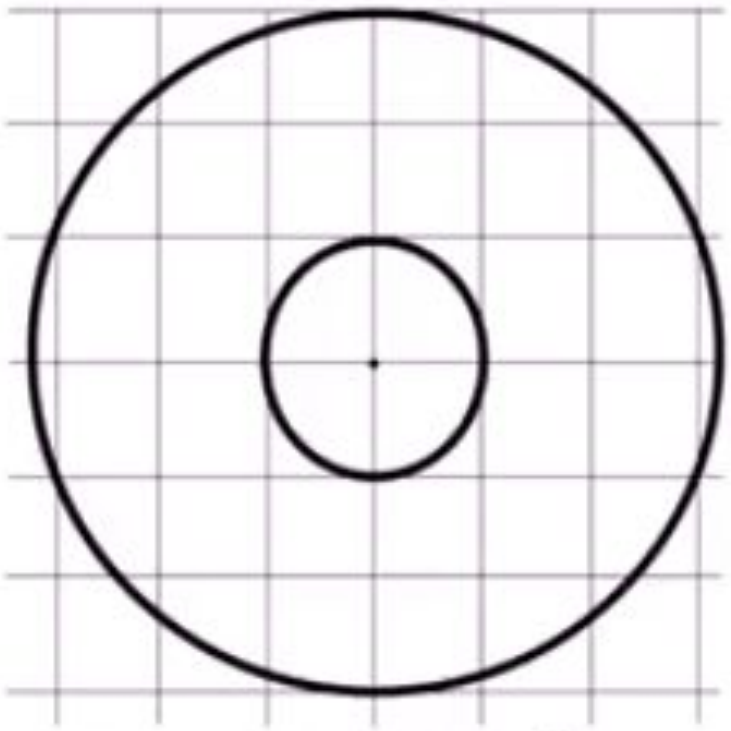

Найти площадь кольца, образованного двумя ***концентрическими*** окружностями. В бланке ответов запишите $\frac{S}{\pi}$

сторона клетки – *1 см*