Числа 1, 2, 3

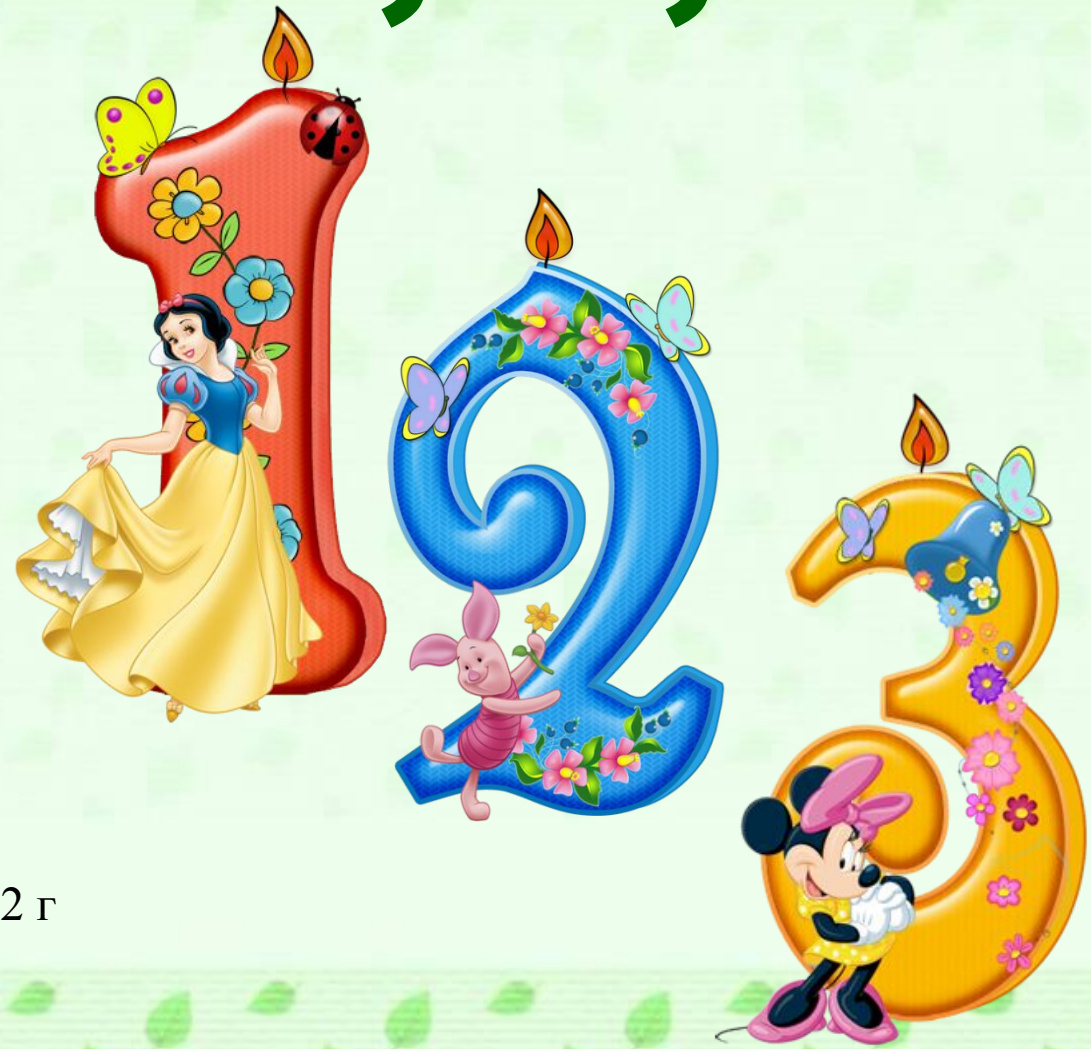

МБОУ СОШ № 99 г.о. Самара

Предмет: Математика

Класс: 1

Учебник: Башмаков М.И. 2012 г

Учитель: Гаврилова Г.А.

Год издания: 2012

Актуализация знаний

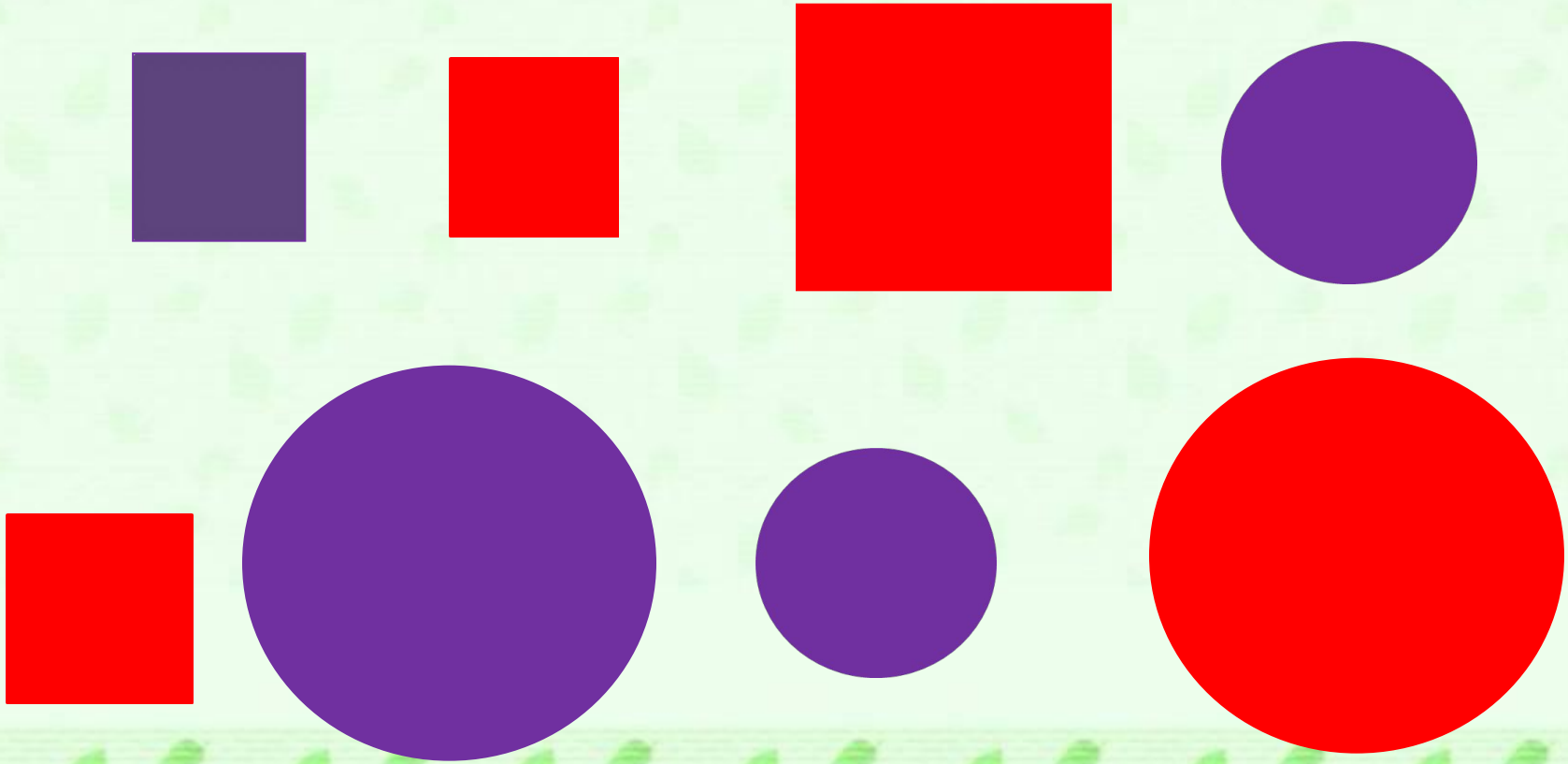

Разложи фигуры по группам

http://aida.ucoz.ru

Разложи фигуры по группам

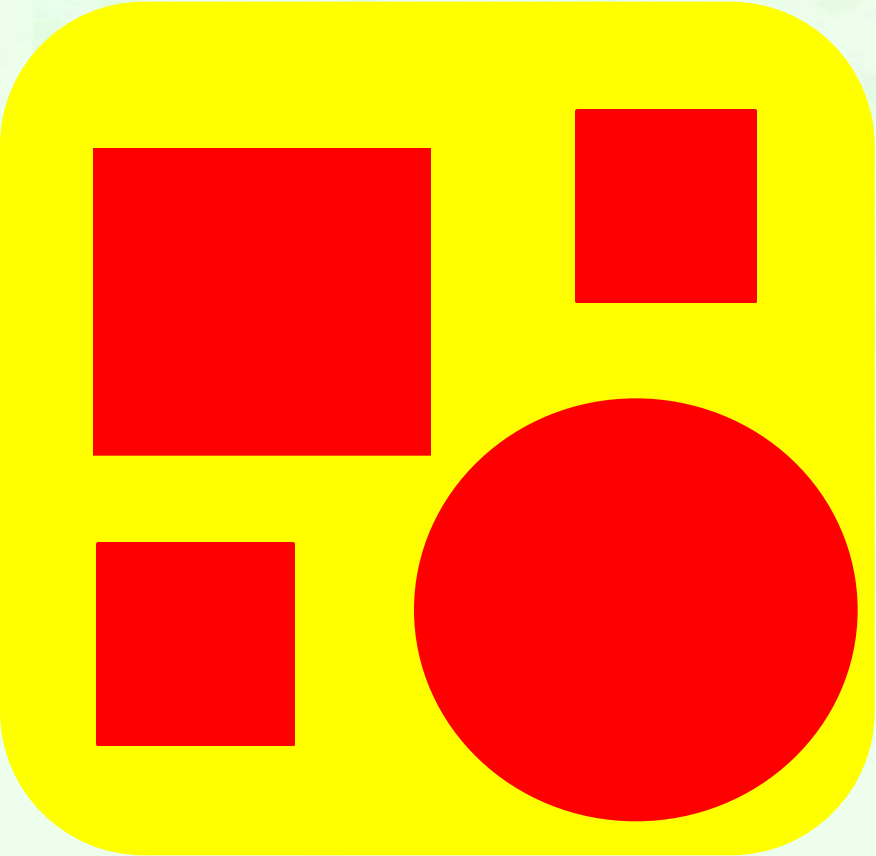

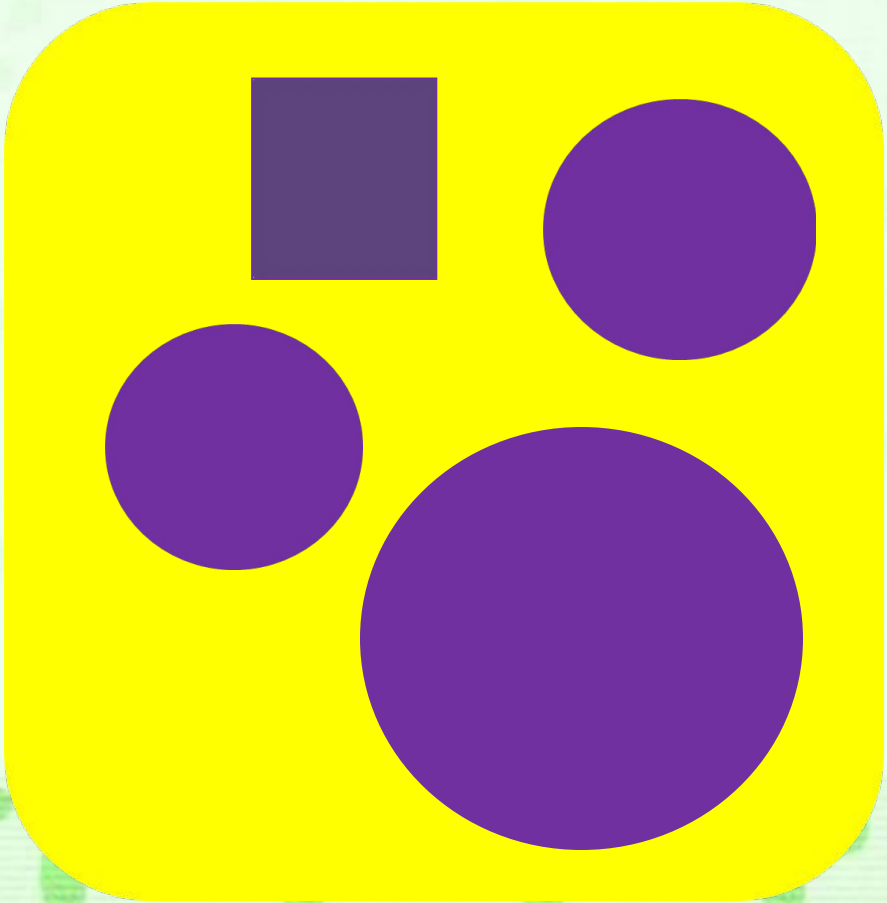

По цвету

http://aida.ucoz.ru

Разложи фигуры по группам

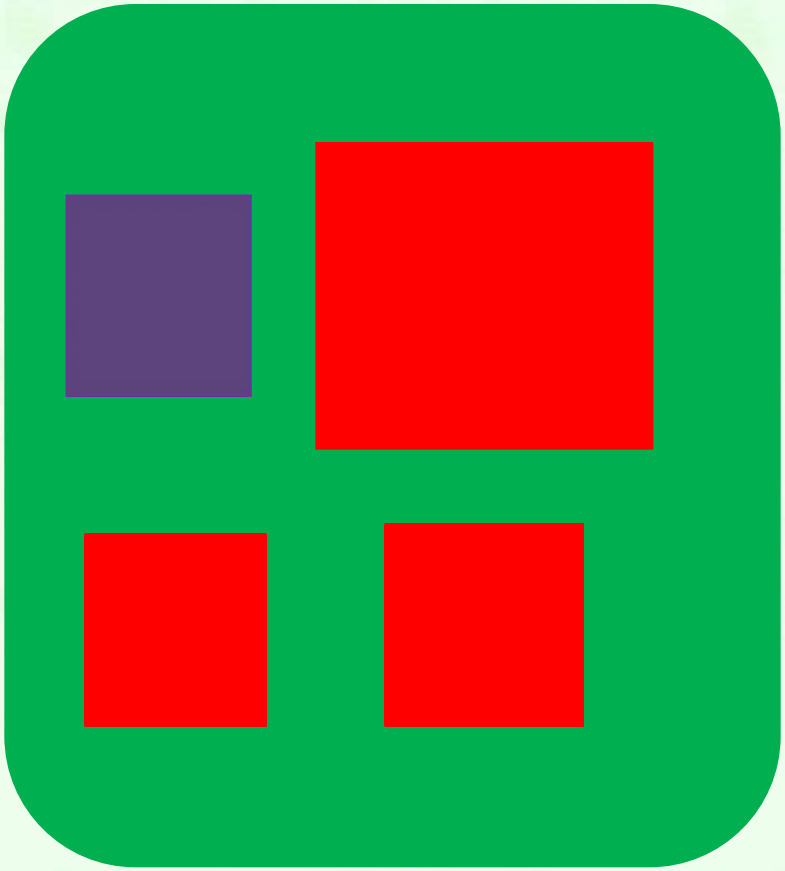

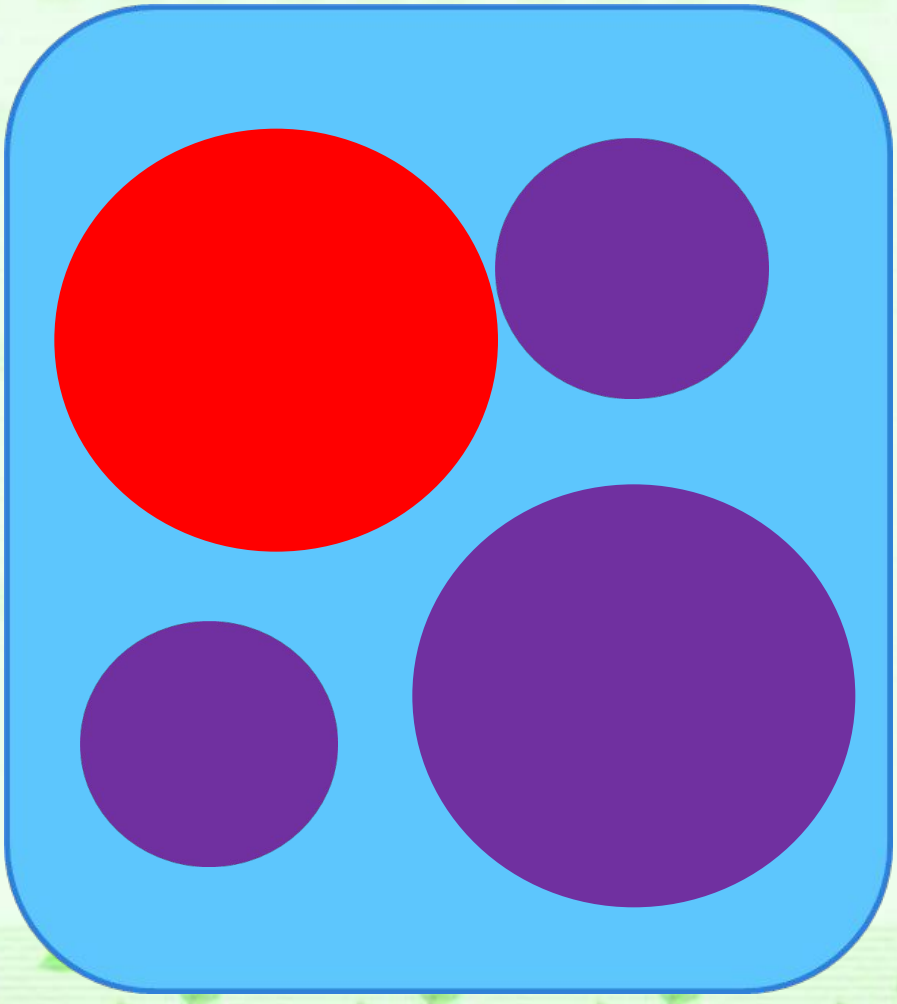

По форме

http://aida.ucoz.ru

Разложи фигуры по группам

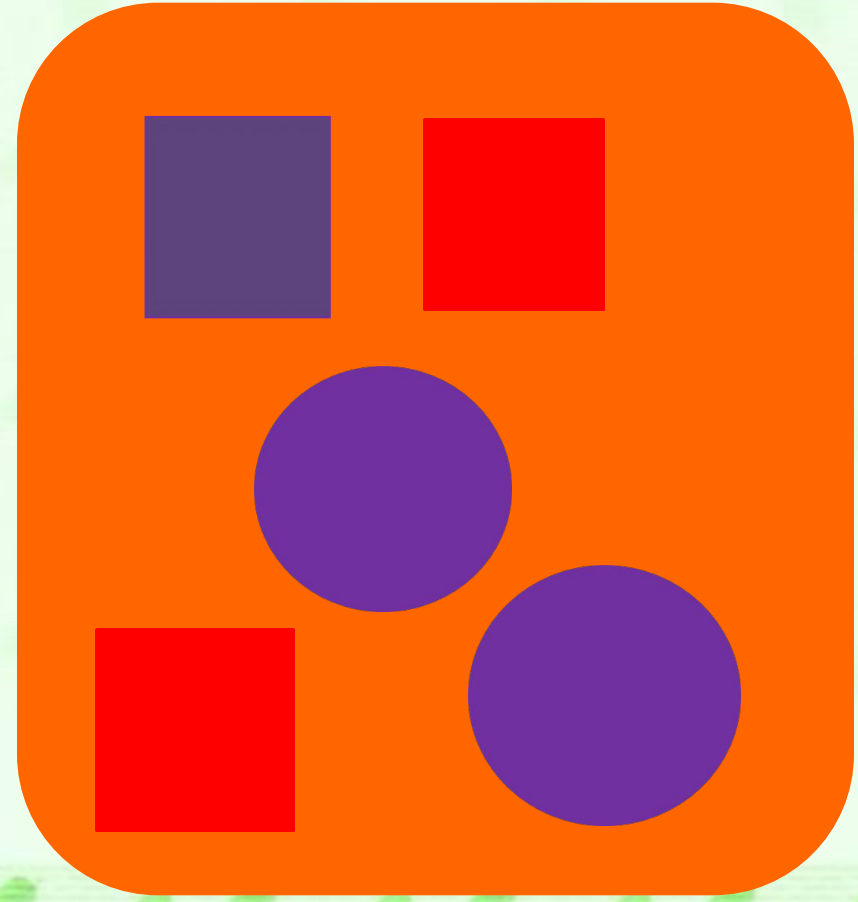

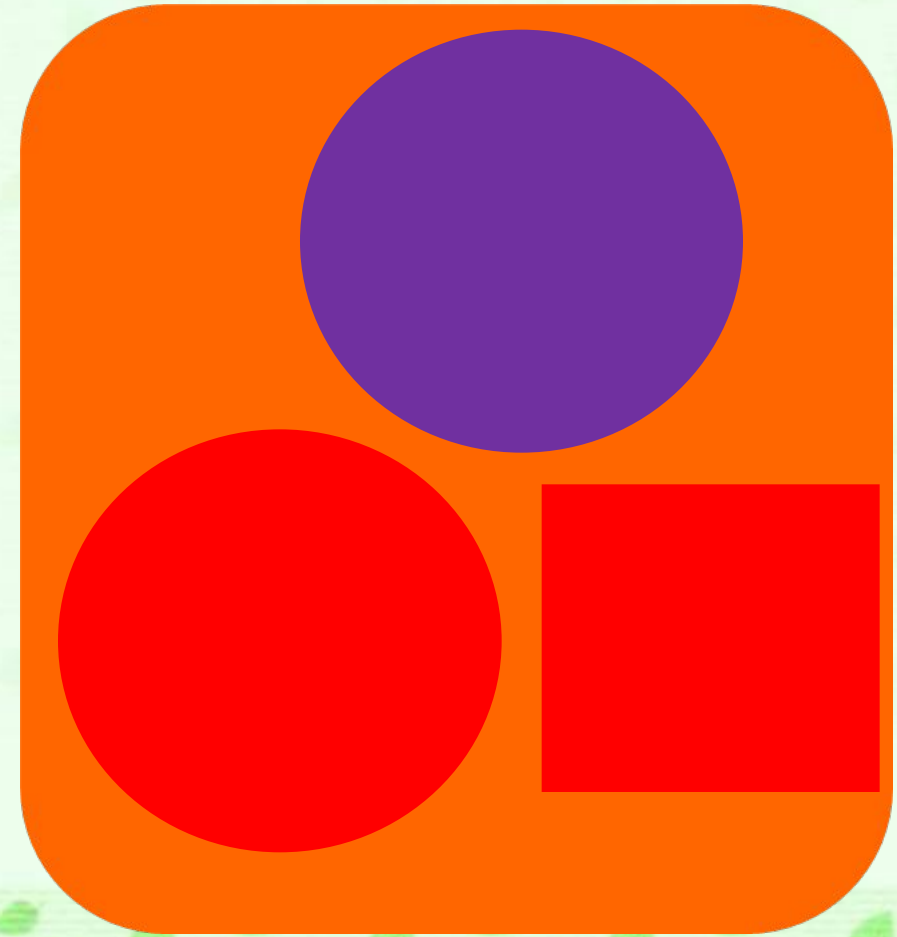

По размеру

http://aida.ucoz.ru

Покажите число, которое соответствует количеству предметов на рисунке

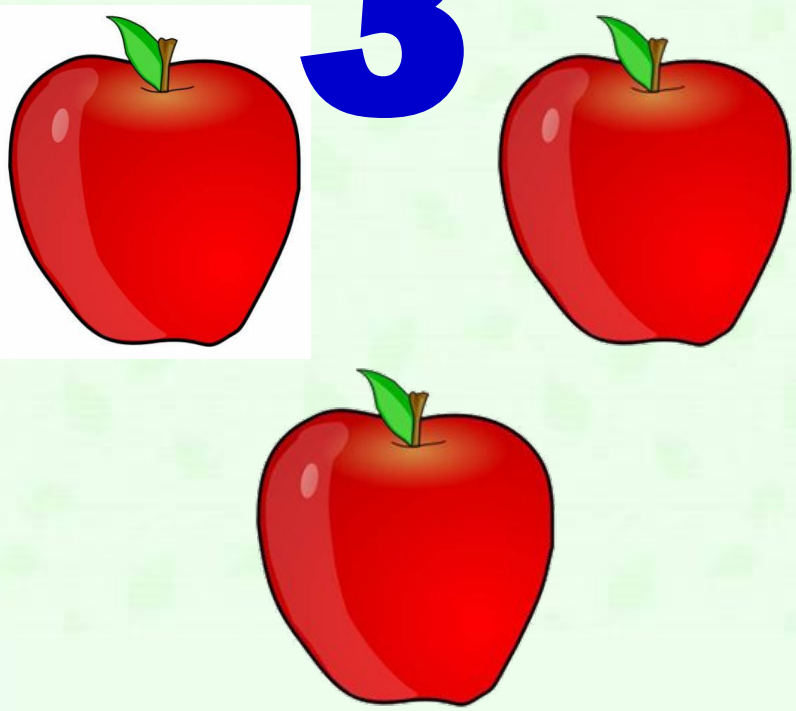

3

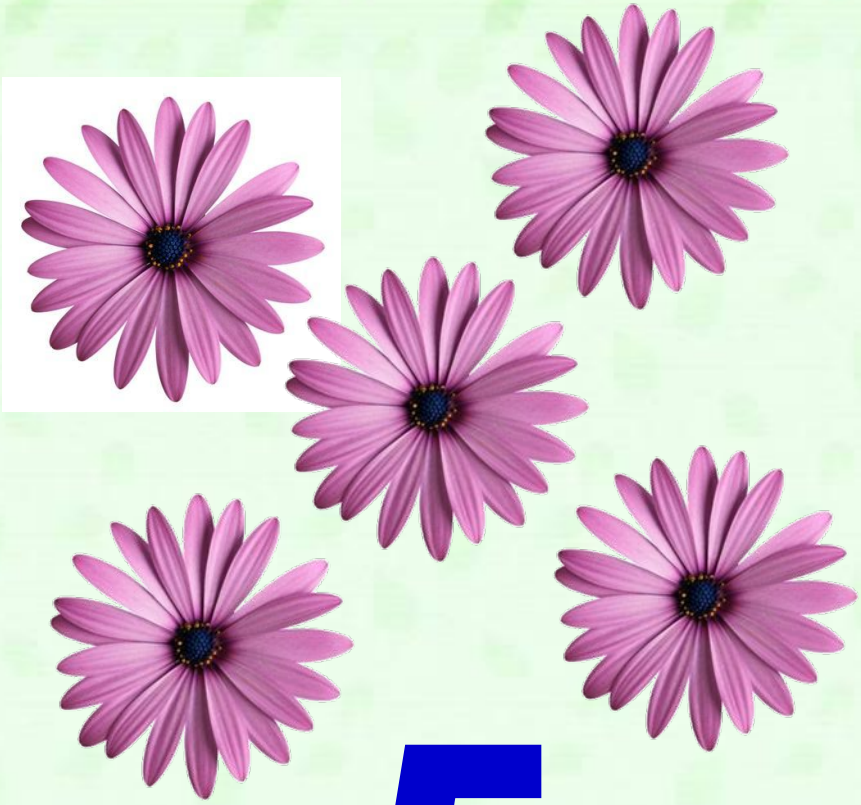

5

http://aida.ucoz.ru

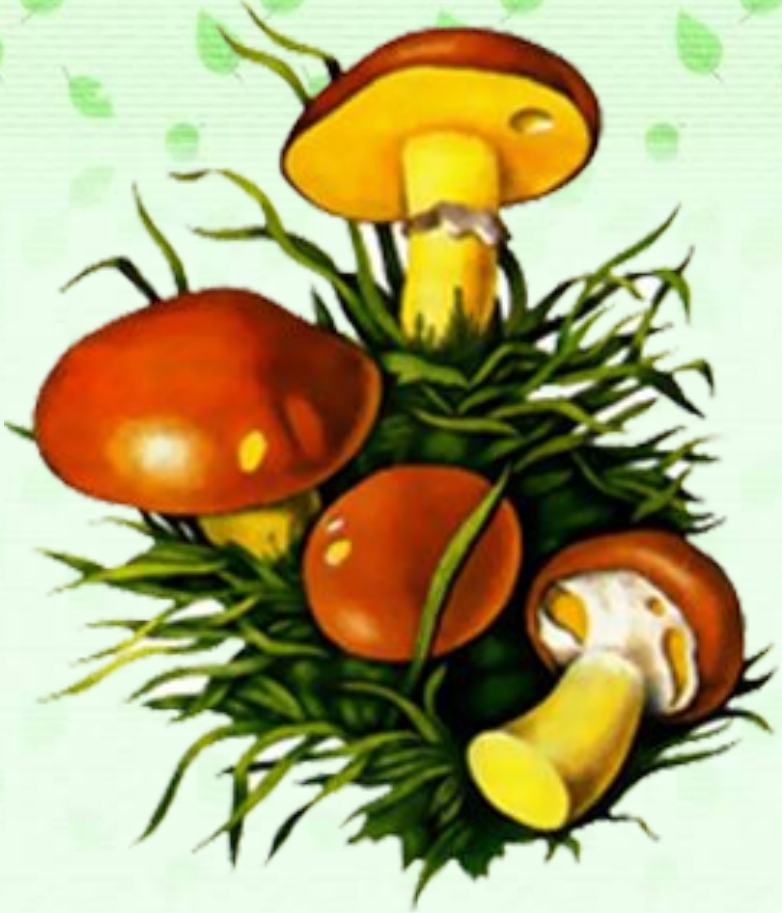

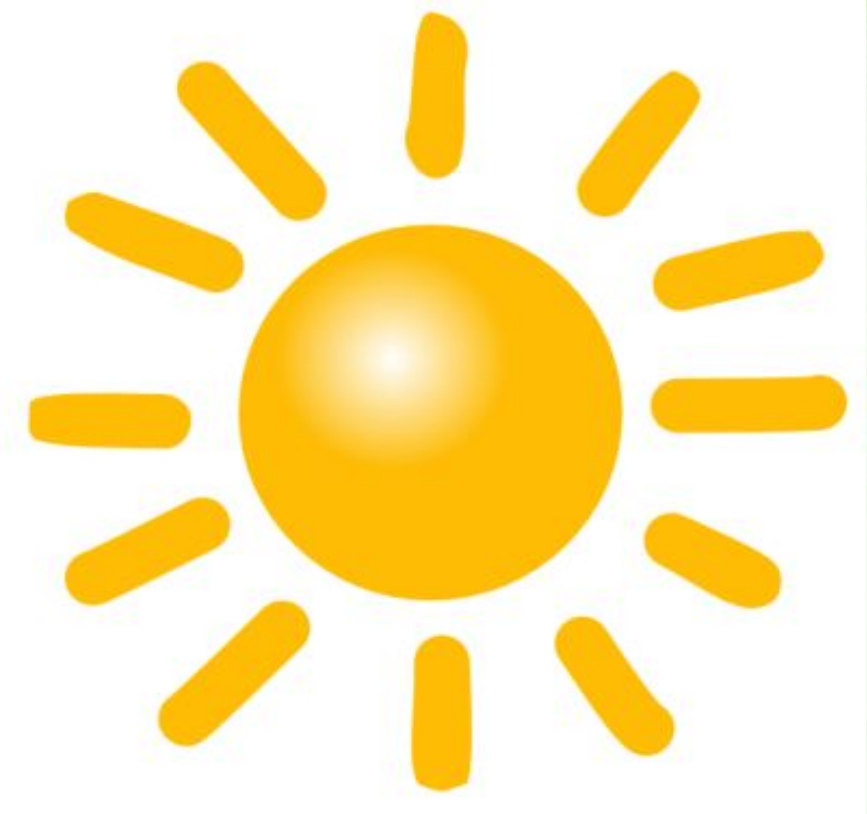

4

1

http://aida.ucoz.ru

Введение в тему

Что заметили?

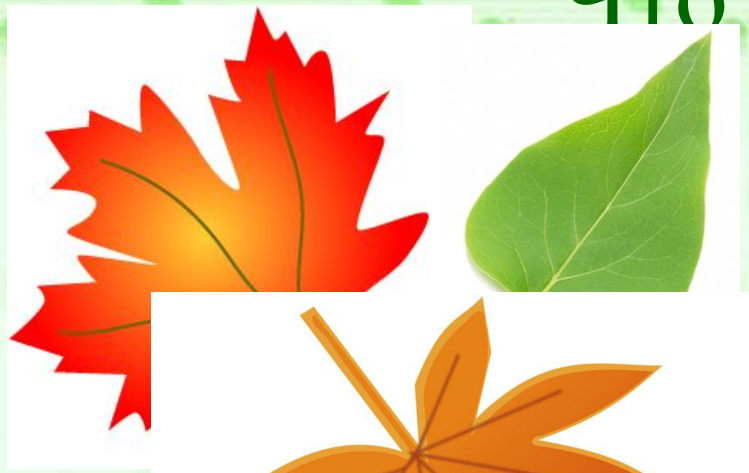

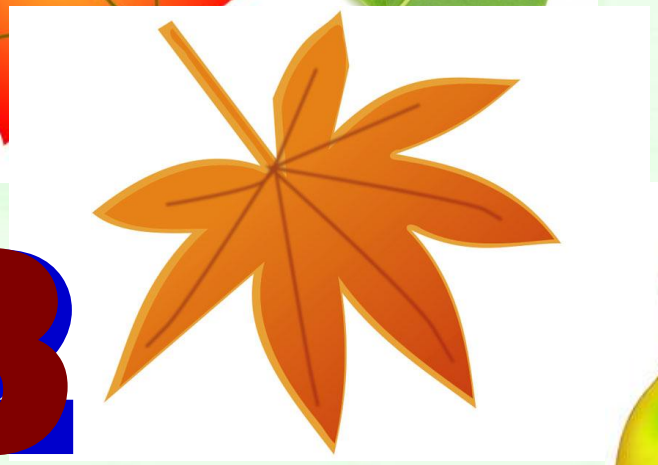

3

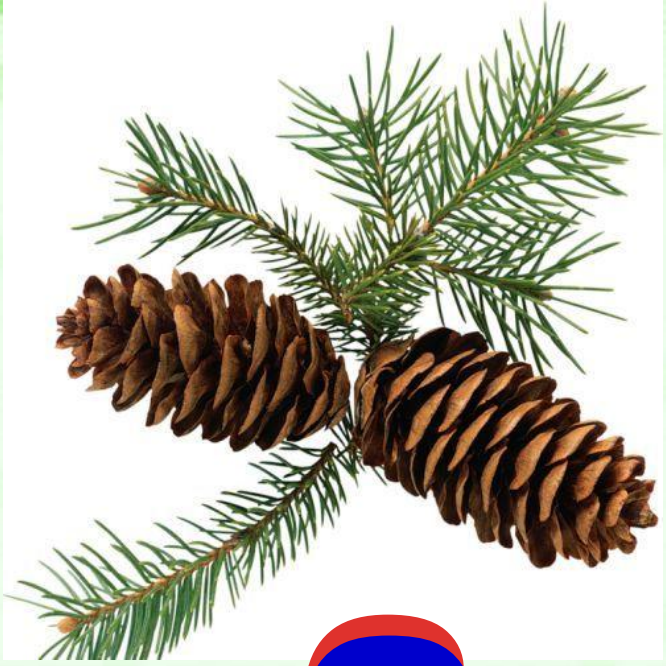

2

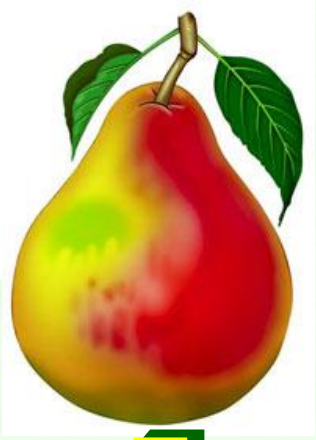

1

http://aida.ucoz.ru

Пишем цифру **1**

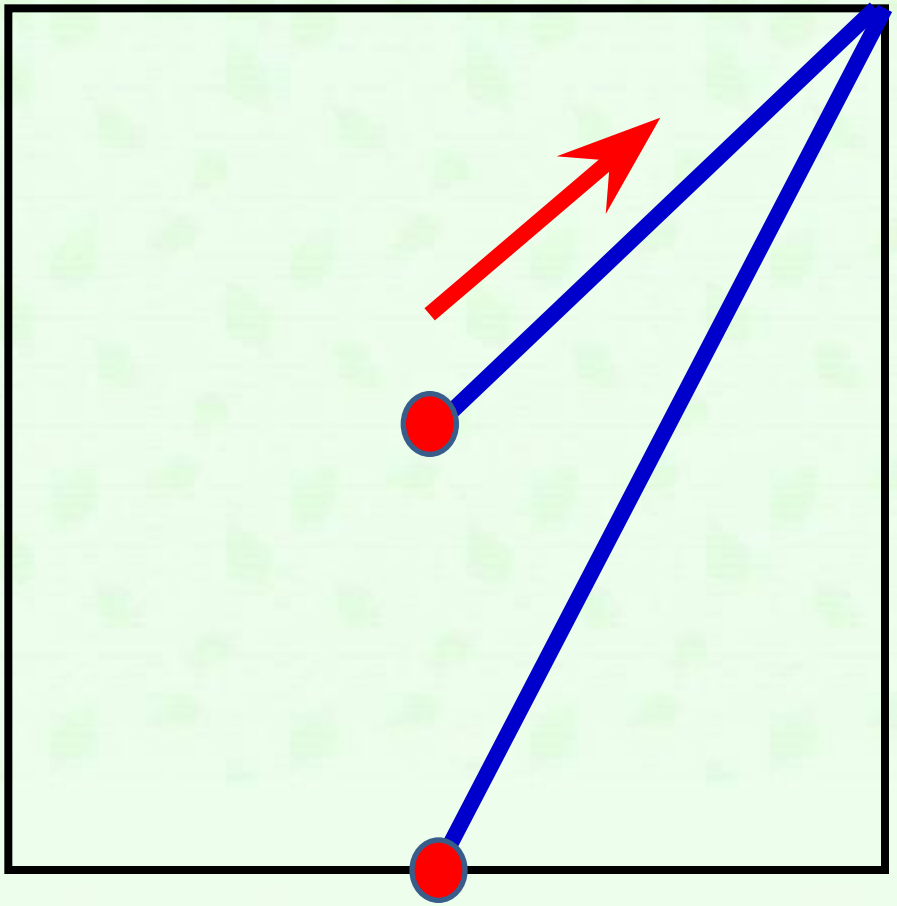

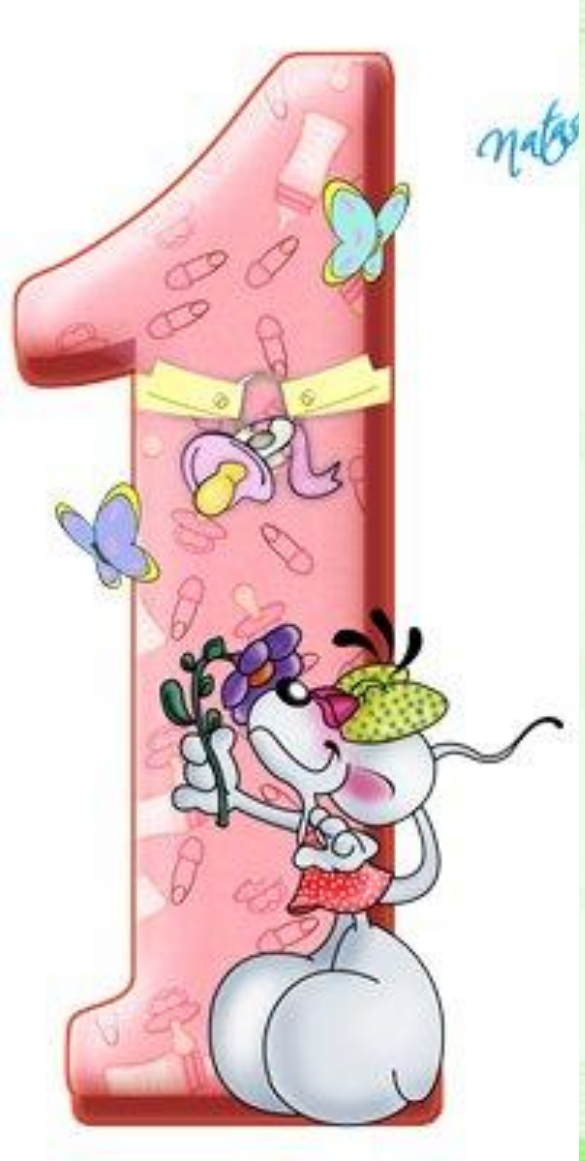

Пишем цифру **1**

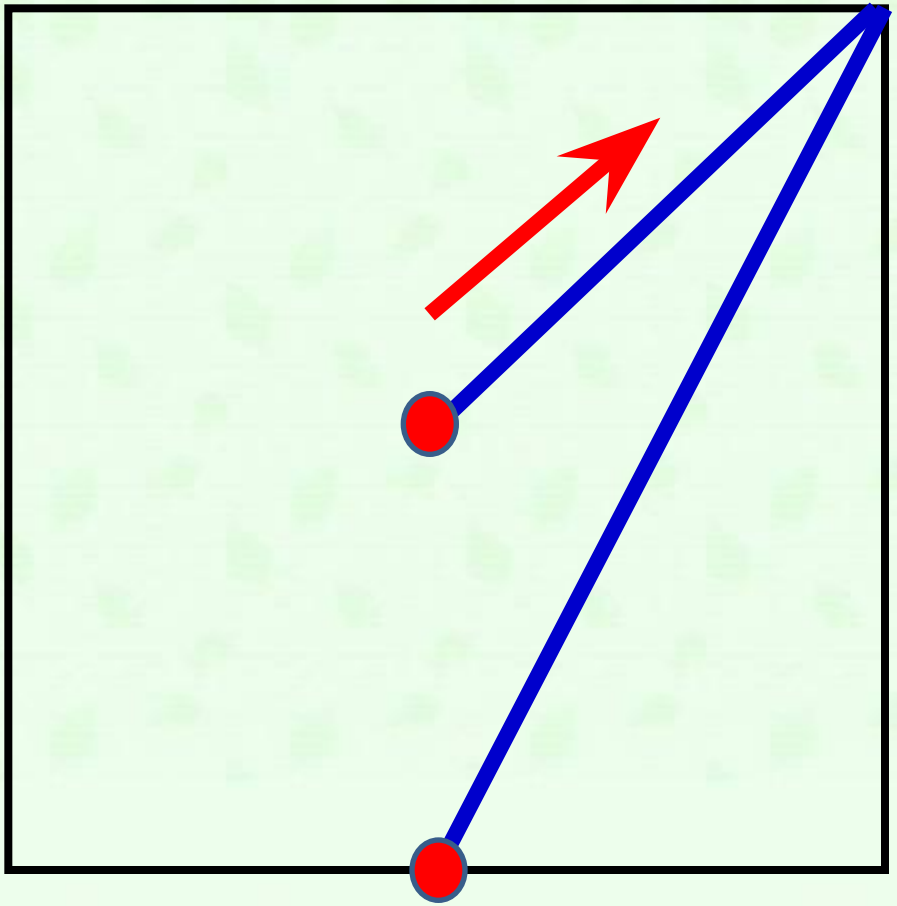

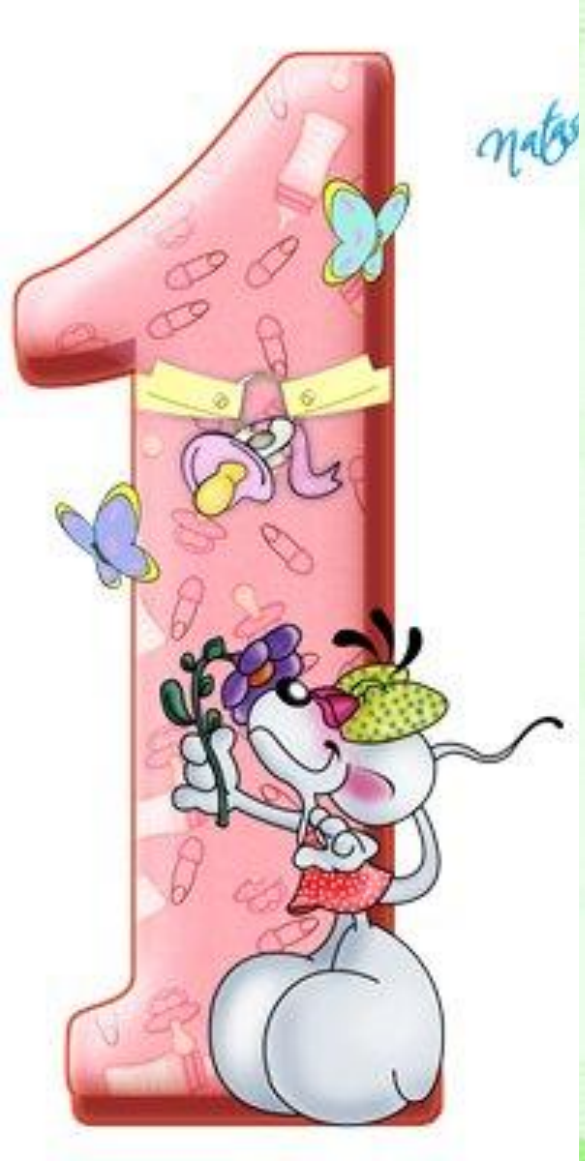