Гимназия № 1

Ничего не сделано, если хоть что-то осталось недоделанным

Карл Ф. Гаусс

Сумма углов треугольника

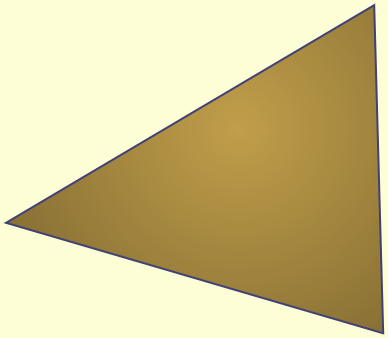

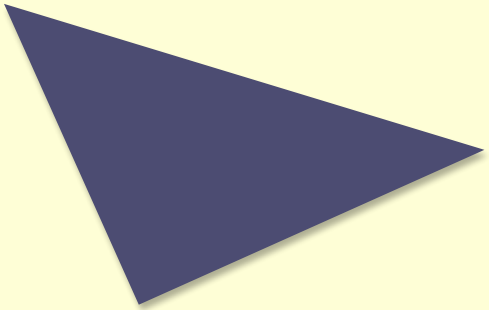

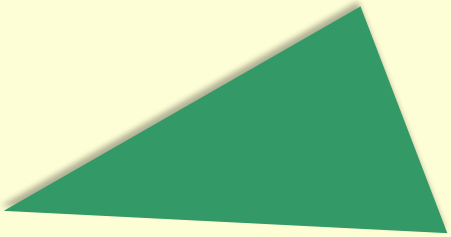

Медведева Людмила Петровна, учитель математики

Пермь, 2014

План урока

- Доказать теорему о сумме углов треугольника.
- Ввести понятие внешнего угла треугольника.
- Доказать свойство внешнего угла треугольника.
- Провести классификацию видов треугольников по углам.

Гипотеза

Сумма углов треугольника равна 180°.

Сумма углов треугольника равна 180°

- Дано: Δ ABC.
- Доказать:
  ∠ A + ∠ B + ∠ C = 180°.
- Доказательство:

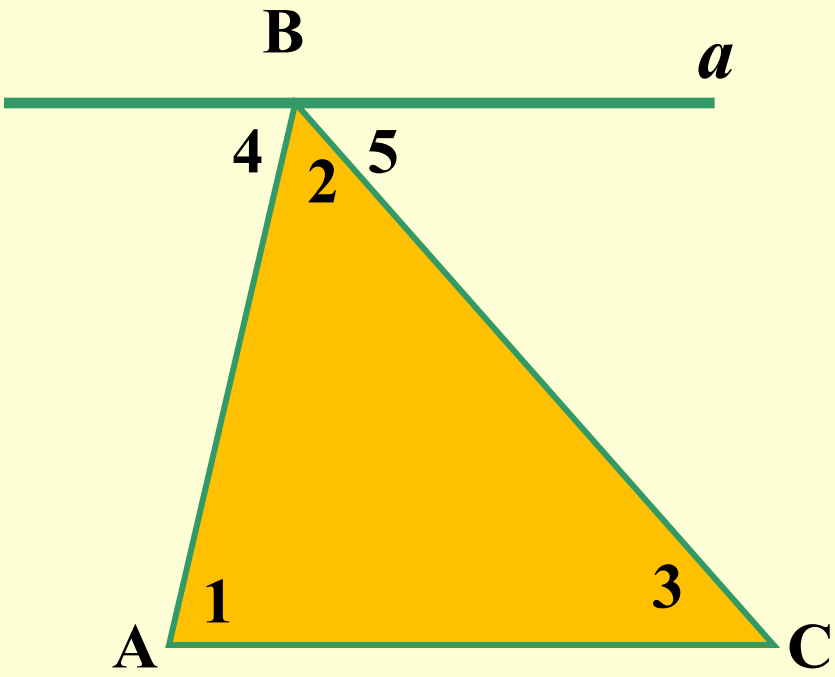

Доказательство:

- **Дополнительное построение:**

  a: a || AC, B ∈ a.
- **AC || a, AB – секущая, ∠ 1 и ∠ 4 накрест лежащие углы ⇒ ∠ 1 = ∠ 4.**
- **AC || a, BC – секущая, ∠ 3 и ∠ 5 накрест лежащие углы ⇒ ∠ 3 = ∠ 5.**
- **∠ 4 + ∠ 2 + ∠ 5 = 180º (т.к. образуют развёрнутый угол при вершине B).**
- **∠ 1 = ∠ 4, ∠ 3 = ∠ 5, ∠ 4 + ∠ 2 + ∠ 5 = 180º ⇒ ∠ 1 + ∠ 2 + ∠ 3 =180º.**

Дело мастера боится

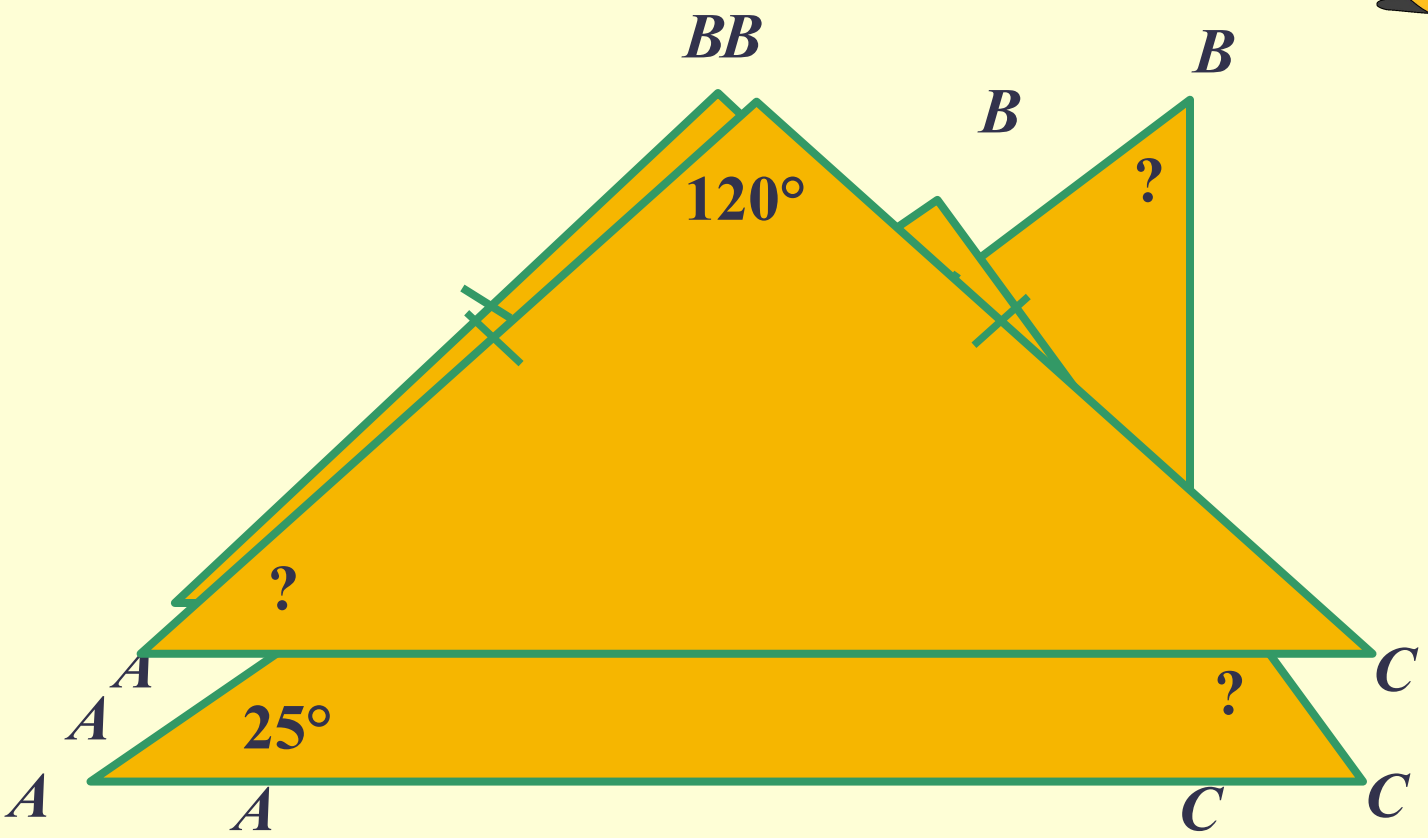

Внешний угол треугольника

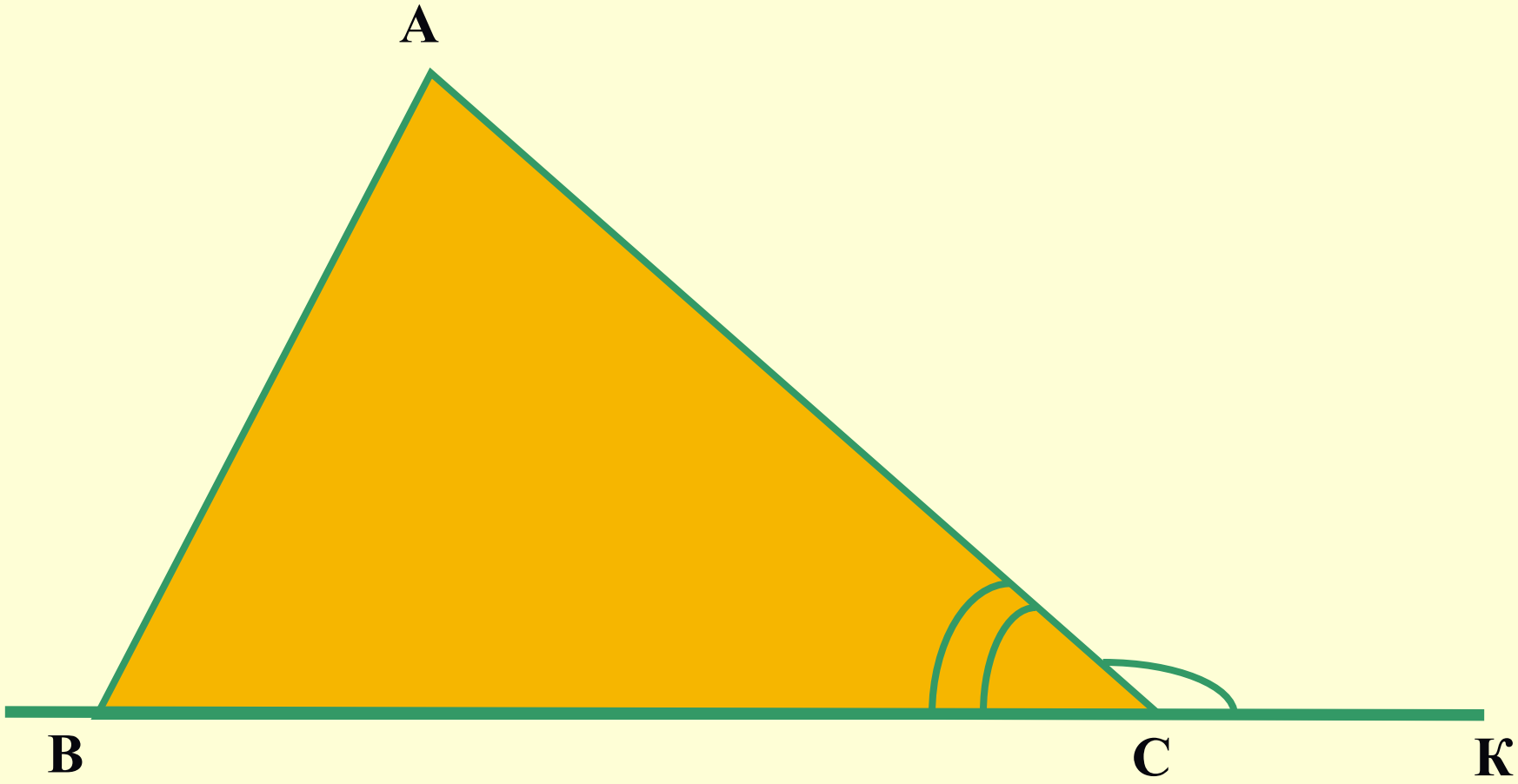

Внешним углом треугольника называется угол, смежный с каким-либо углом этого треугольника.

Какие углы будут внешними $\angle CAB$?

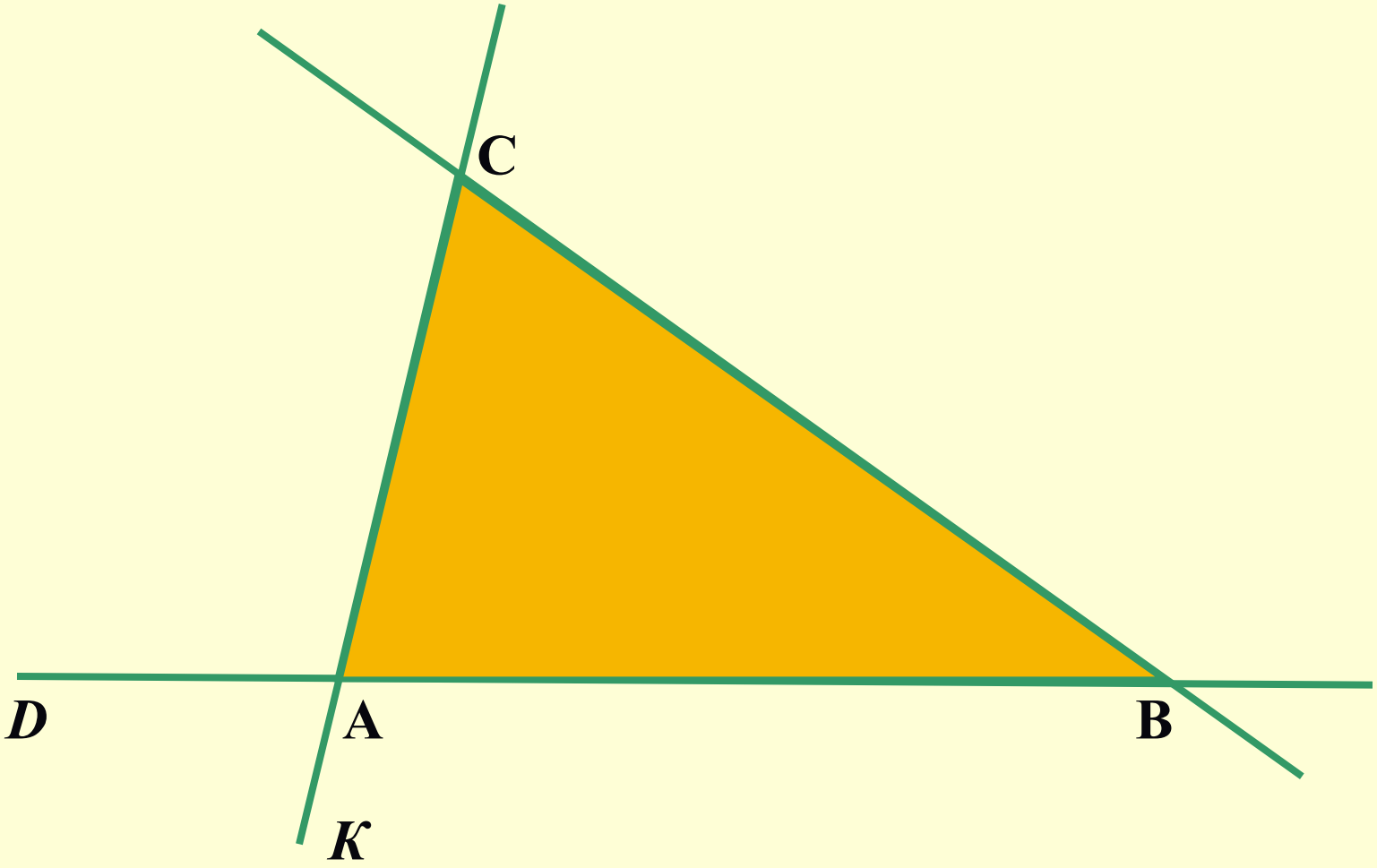

Внешний угол треугольника

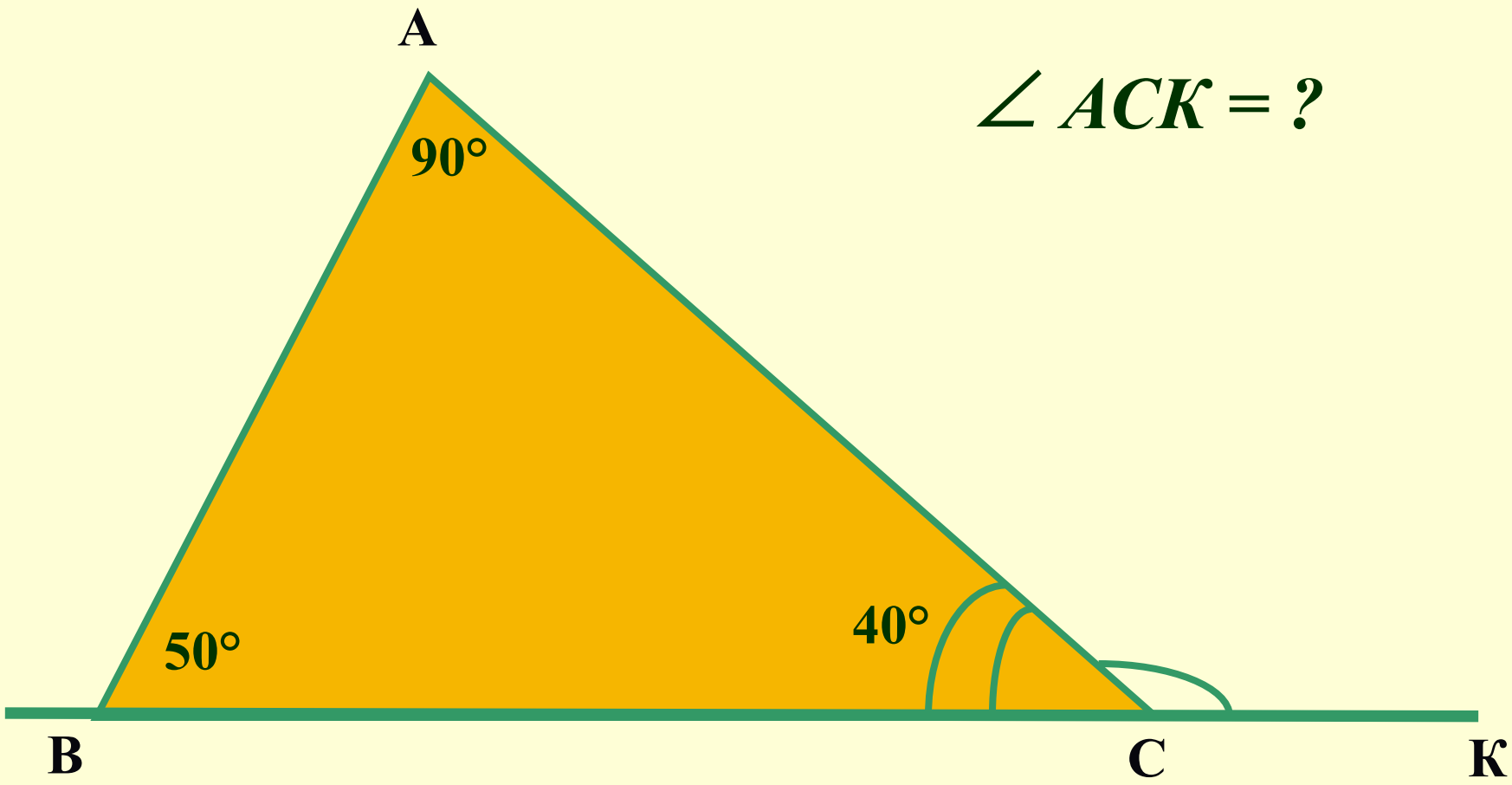

$\angle ACK = ?$

ГИПОТЕЗА

Внешний угол треугольника равен сумме двух углов треугольника, не смежных с ним.

Внешний угол треугольника

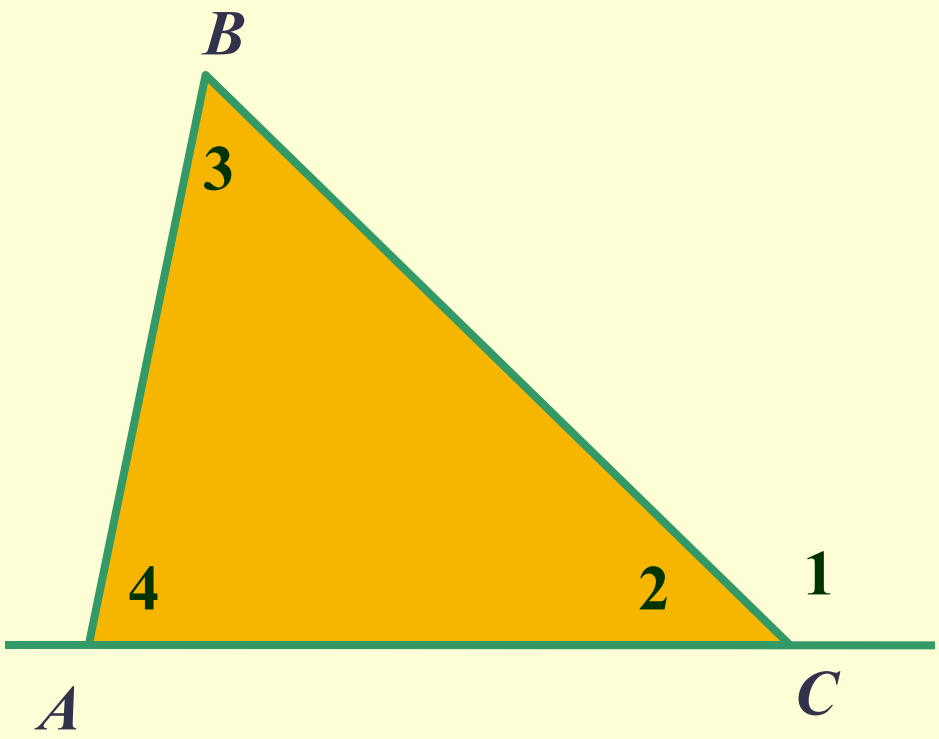

- Дано: Δ ABC,

∠1- внешний угол.

- Доказать:

∠1 =∠ 3 +∠ 4.

- Доказательство:

Доказательство:

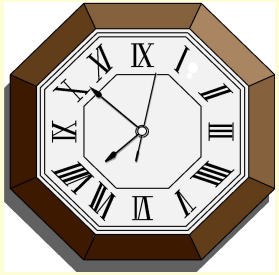

- $\angle 1 + \angle 2 = 180^{o}$ (по свойству смежных углов) $\Rightarrow \angle 1 = 180^{o} - \angle 2$.
- $\angle 2 + \angle 3 + \angle 4 = 180$ (по теореме о сумме углов треугольника) $\Rightarrow$ $\angle 3 + \angle 4 = 180^{o} - \angle 2$.
- $\angle 3 + \angle 4 = 180^{o} - \angle 2$, $\angle 1 = 180^{o} - \angle 2 \Rightarrow \angle 1 = \angle 3 + \angle 4$.

Делу – время, потехе – час

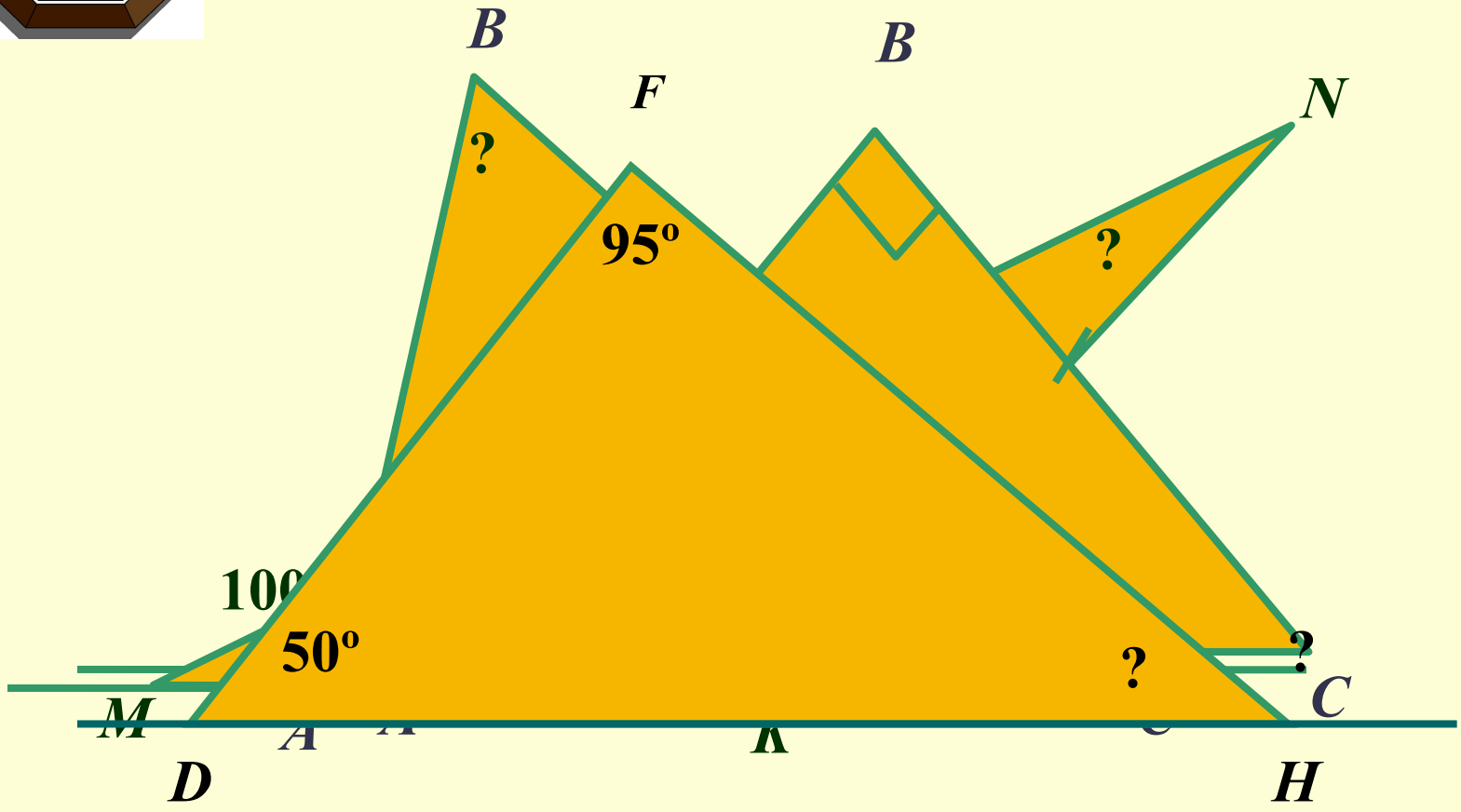

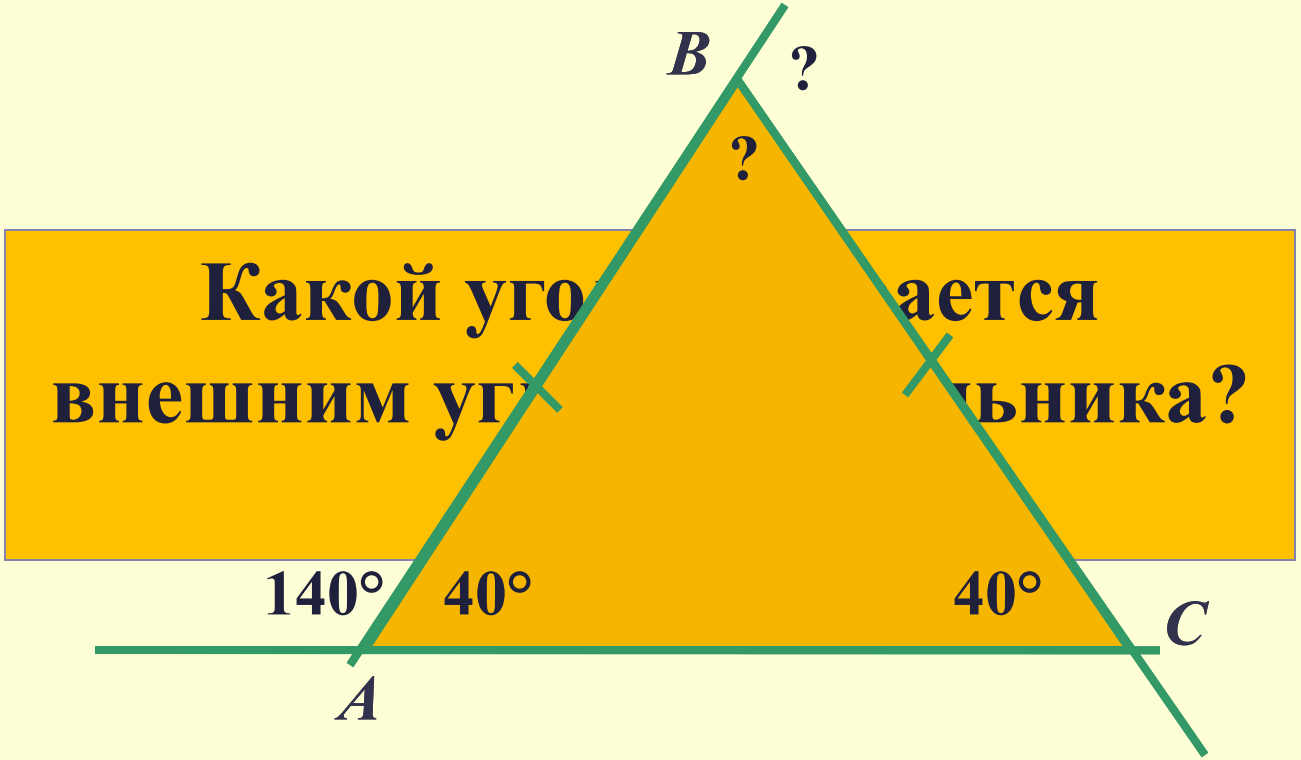

- **Угол при основании равнобедренного треугольника равен 40°. Найдите внутренние и внешние углы треугольника.**

Какой уго ается внешним уг льника?

Подсказки **1** **2** **3** **4** **5**

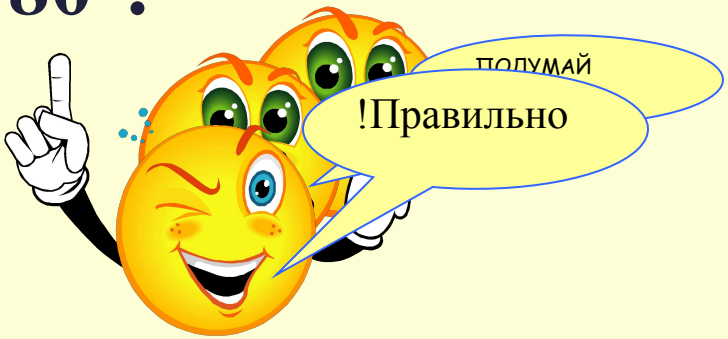

- **Найдите сумму внешних углов ΔABC, взятых по одному при каждой вершине, если в ΔABC $\angle A$ и $\angle B$ соответственно равны 10° и 80°.**

180°

360°

720°

Треугольник

- **Тупоугольный**
- **Остроугольный**
- **Прямоугольный**

Остроугольный треугольник

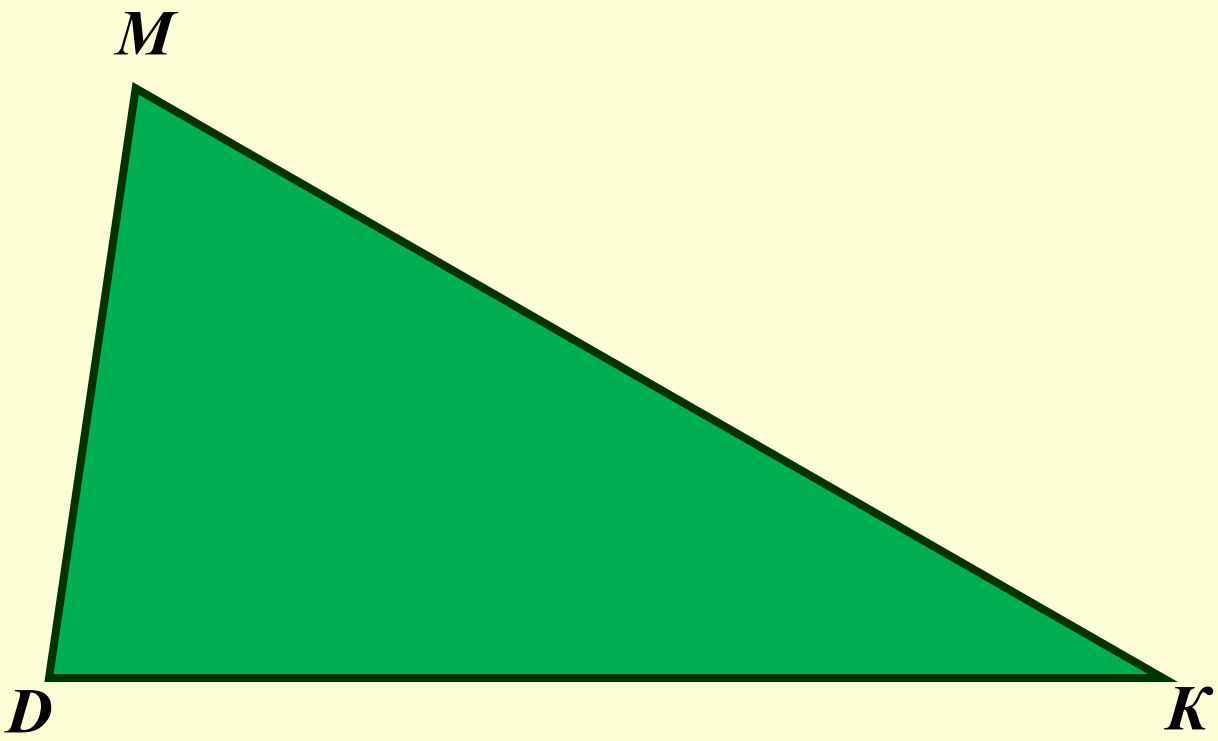

Тупоугольный треугольник

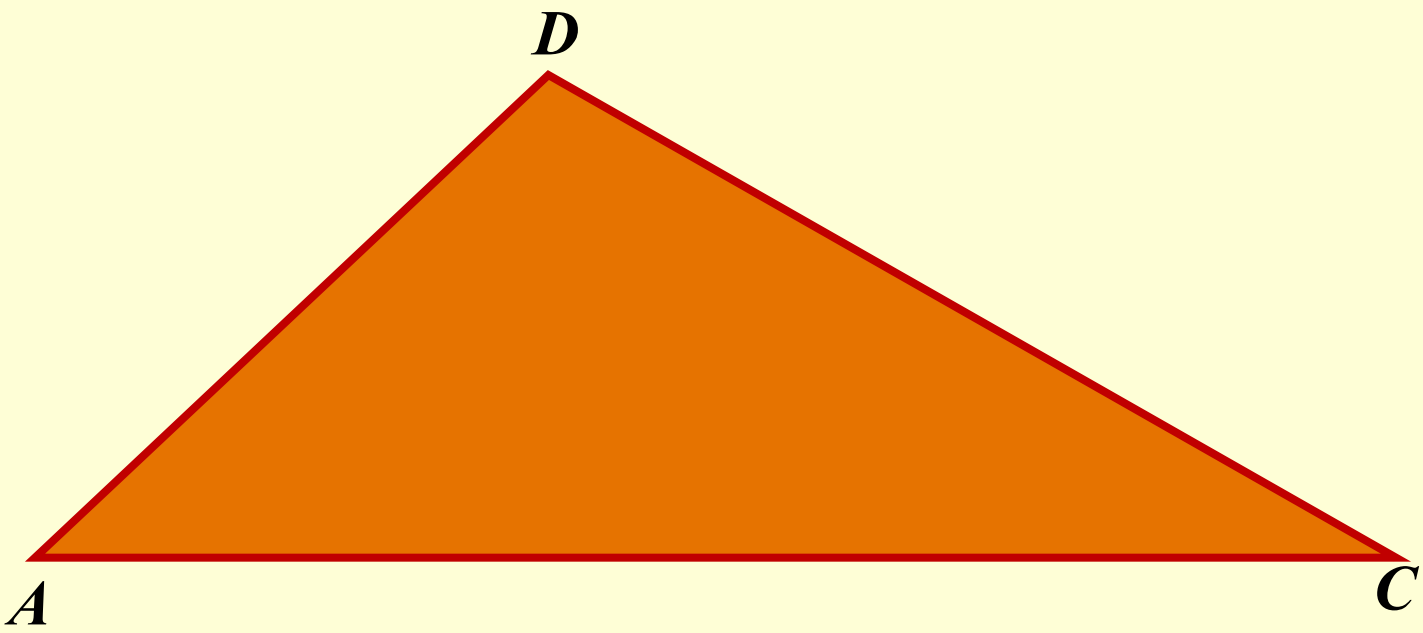

Прямоугольный треугольник

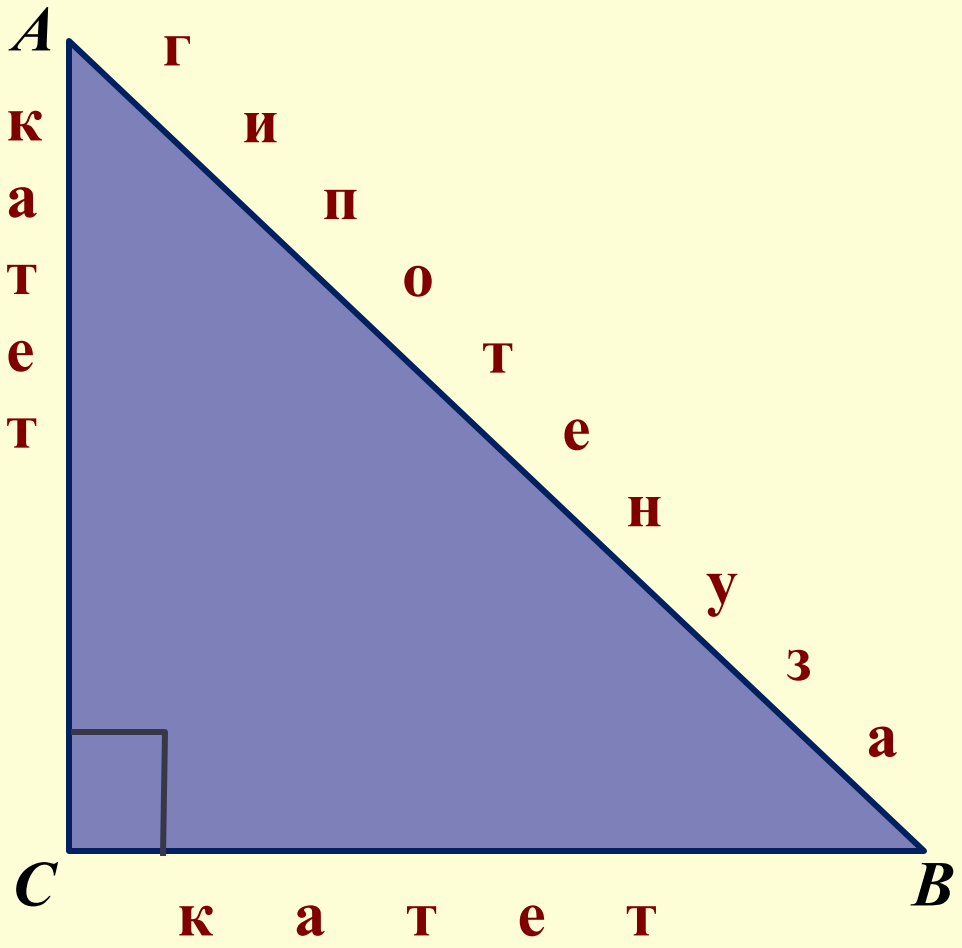

Контрольные вопросы

- Чему равна сумма углов треугольника?
- Какой угол называется внешним углом треугольника?
- Чему равен внешний угол треугольника?
- Проведите классификацию видов треугольника по углам.
- Может ли быть в треугольнике два тупых угла?
- Может ли быть в треугольнике два прямых угла?

Орфографический словарь

- Параллельные прямые
- Развёрнутый угол
- Накрест лежащие углы
- Остроугольный треугольник
- Прямоугольный треугольник
- Тупоугольный треугольник
- Внешний угол
- Катет
- Гипотенуза
- Не смежные углы
- Секущая

Домашнее задание

- Стр. 66 – 67, п.п. 30, 31. Подготовить теоретический материал для контроля.
- № 223, 224, 225.

Желаю удачи в изучении данной темы!