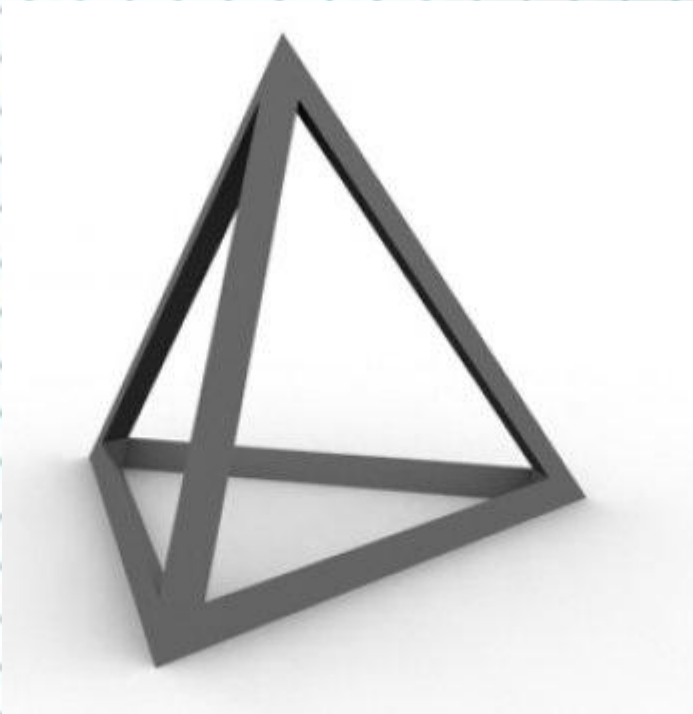

# Тетраэдр

**Геометрий 10 класс**
**МБОУ СШ №12**

*Учитель Шудраков Николай Николаевич*

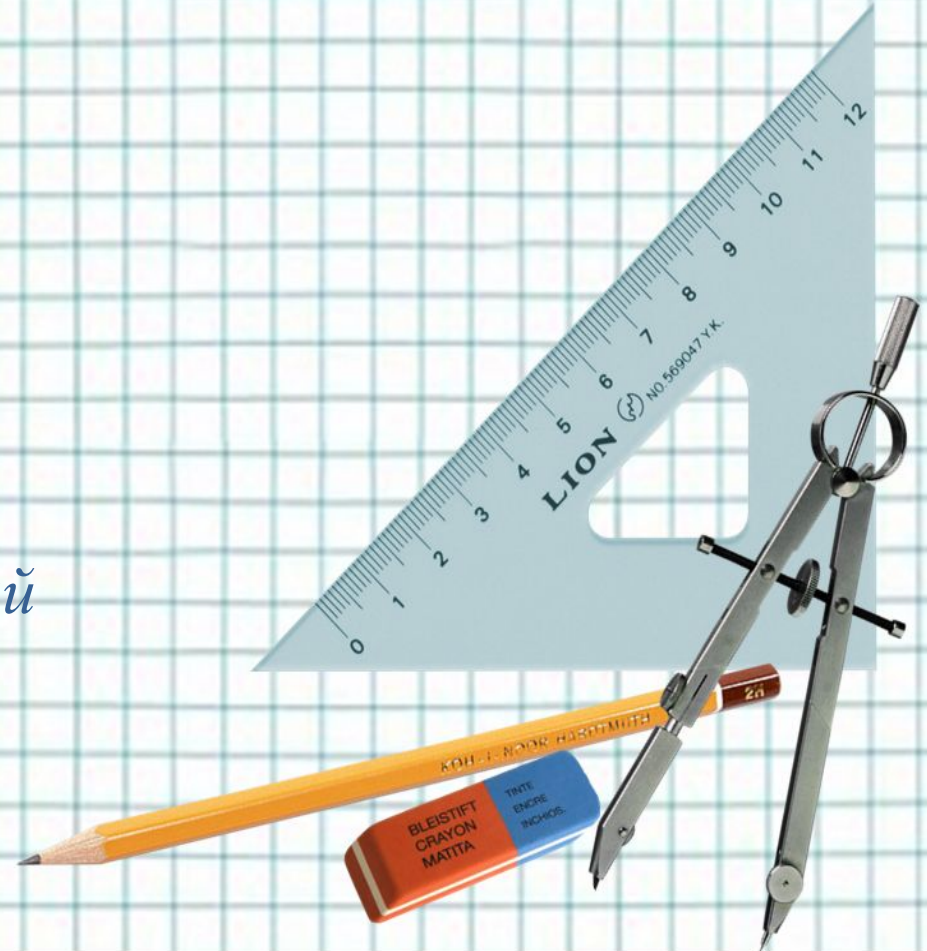

# Тетраэдр

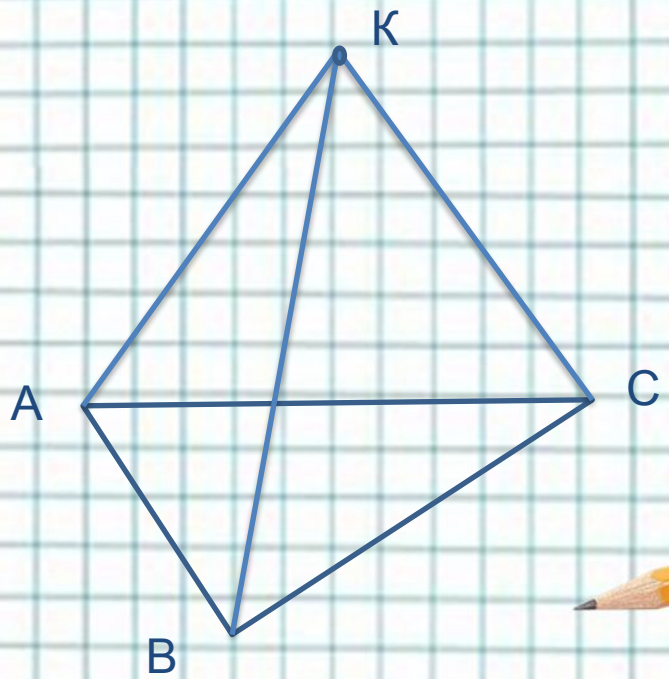

Рассмотрим треугольник АВС, и точку К, не лежащую в плоскости этого треугольника.

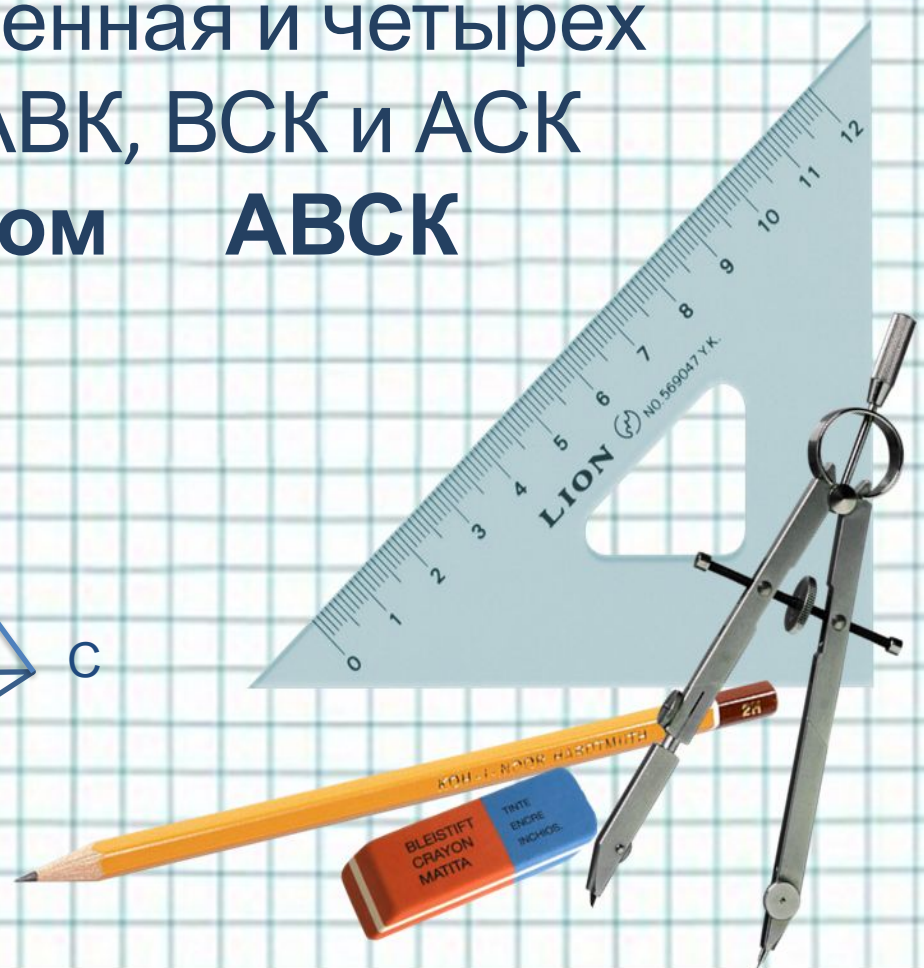

Поверхность, составленная и четырех треугольников АВС, АВК, ВСК и АСК называется **тетраэдром АВСК**

# Тетраэдр

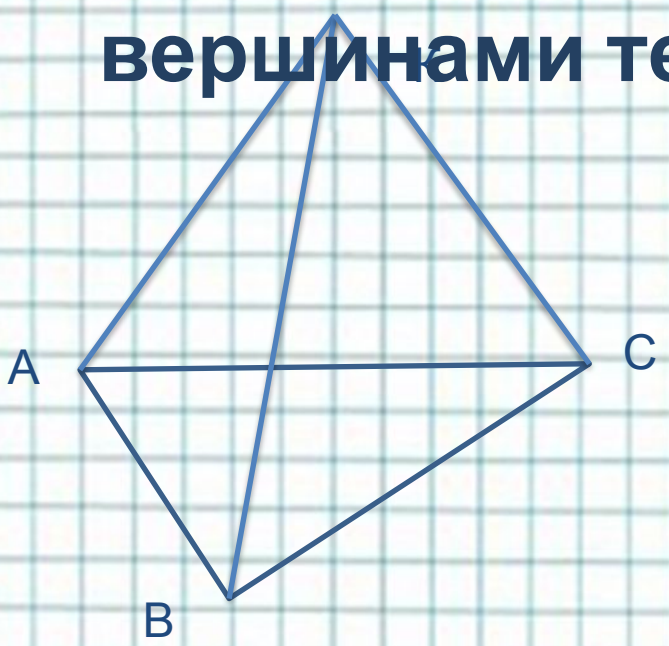

Треугольники, из которых состоит тетраэдр, называются **гранями**

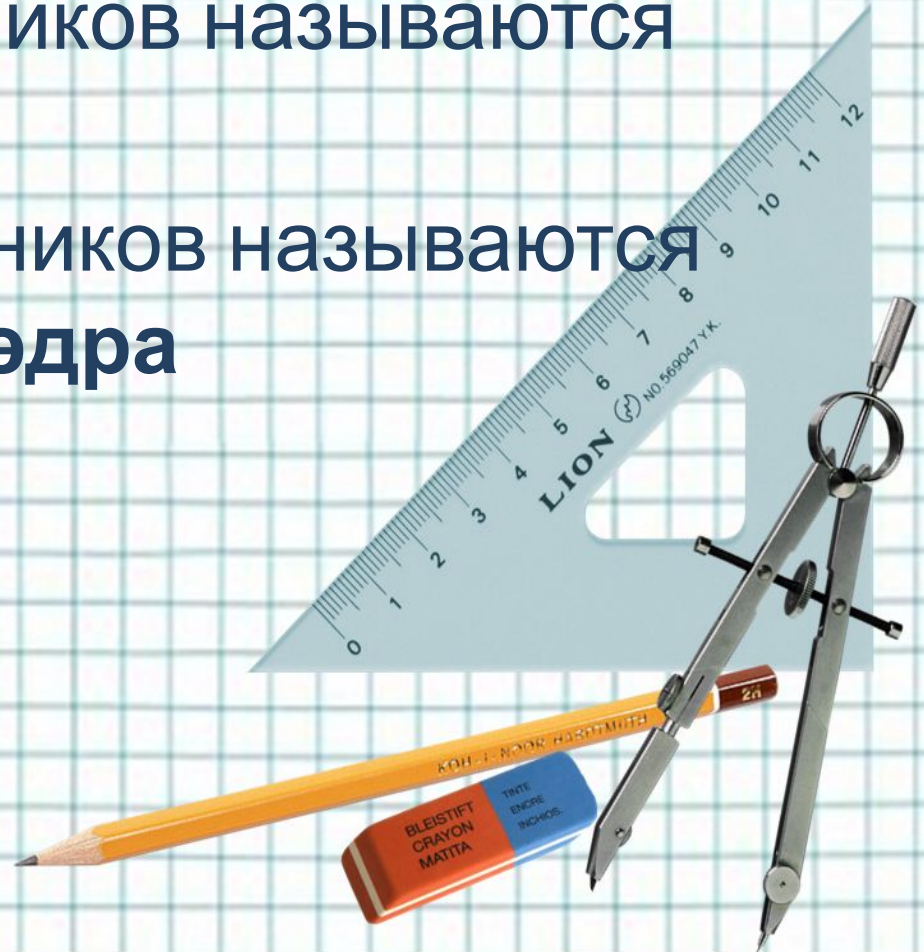

Стороны треугольников называются **ребрами**

Вершины треугольников называются **вершинами тетраэдра**

# Тетраэдр

**Граней – 4**

**Ребер – 6**

**Вершин – 4**

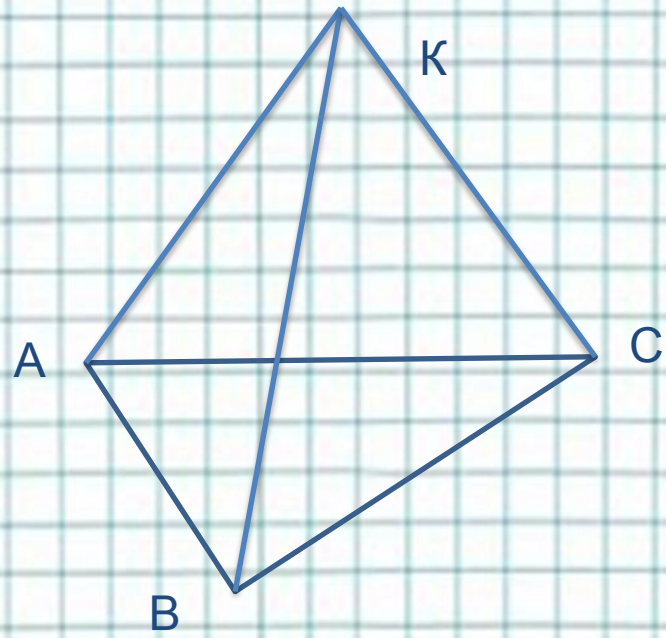


??? Назовите все грани, ребра и вершины данного тетраэдра

# Тетраэдр

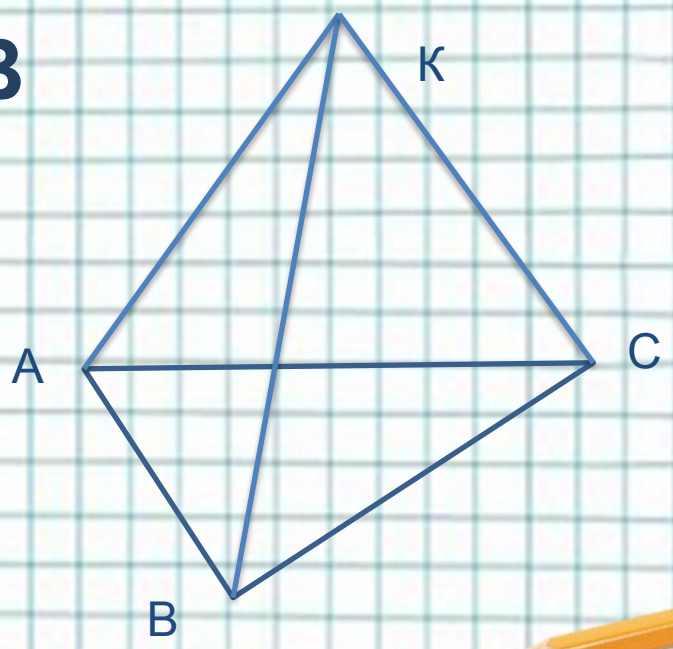

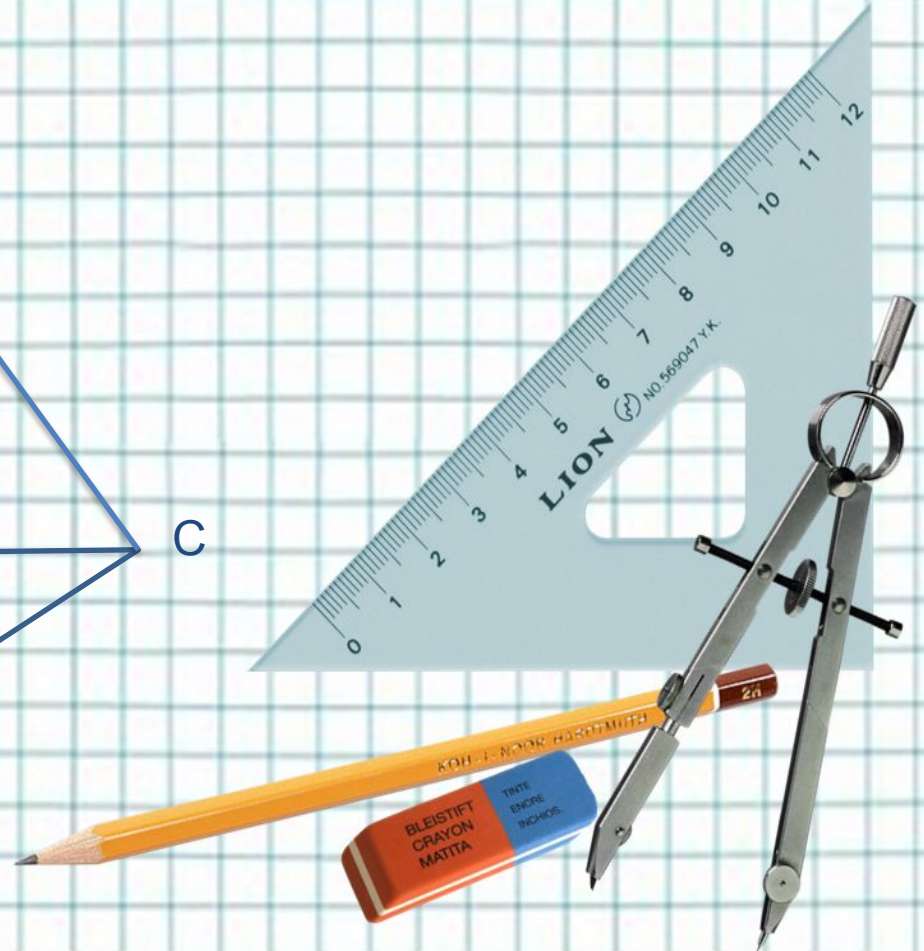

Два ребра тетраэдра, не имеющие общих вершин , называются противоположными

**АК и ВС**

**ВС и АС**

**СК и АВ**

# Тетраэдр

Одну грань называют **основанием**

Три другие – **боковыми гранями**

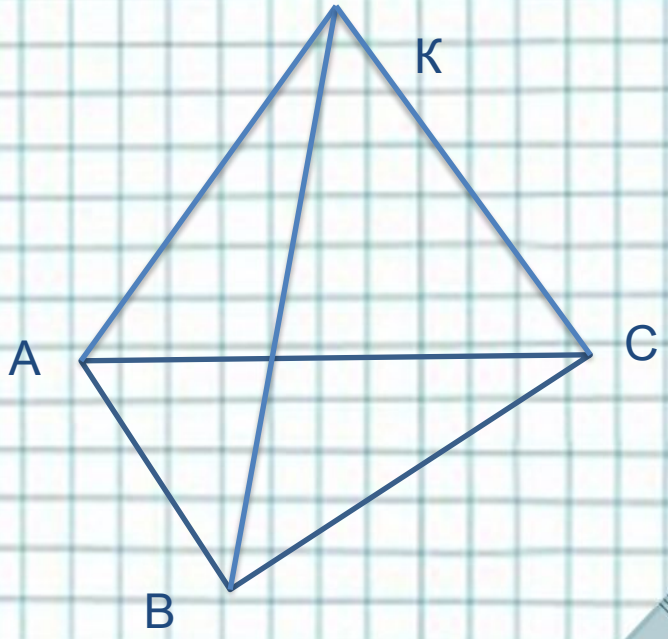


??? Назовите основание и боковые грани данного тетраэдра

# Сечение тетраэдра

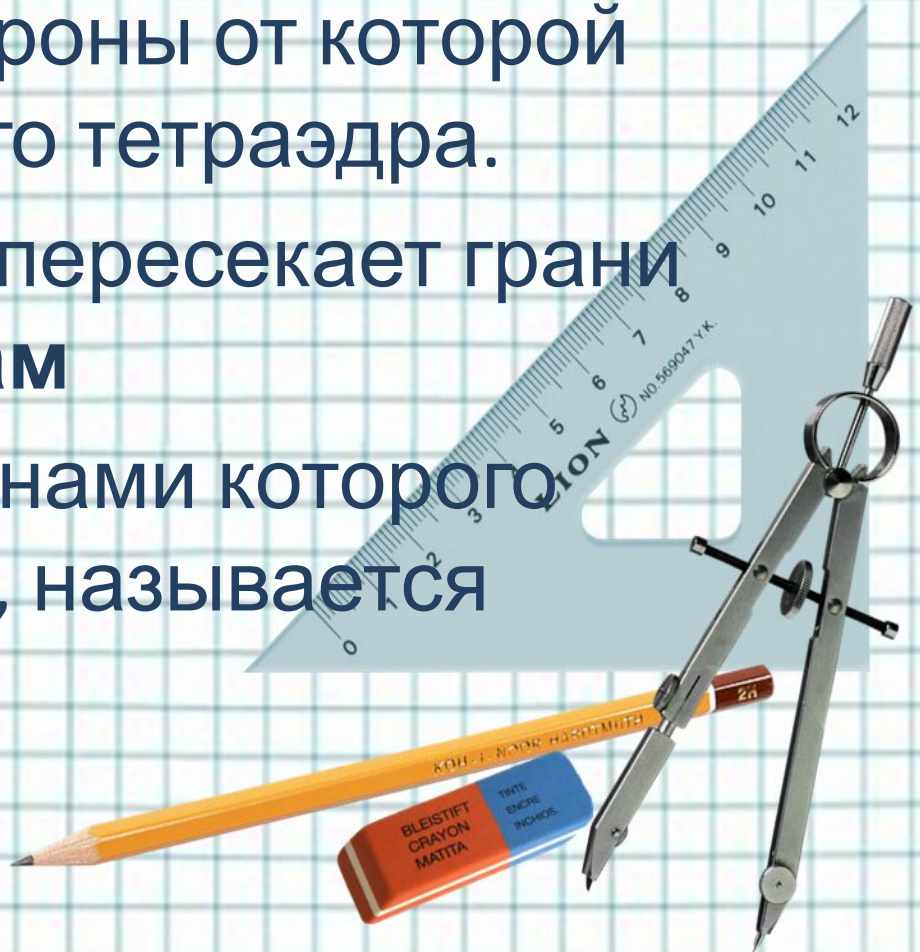

**Секущая плоскость тетраэ**дра – любая плоскость, по обе стороны от которой имеются точки данного тетраэдра.

**Секущая плоскость** пересекает грани тетраэдра по **отрезкам**

Многоугольник, сторонами которого являются эти отрезки, называется **сечением тетраэдра**

# Сечения тетраэдра

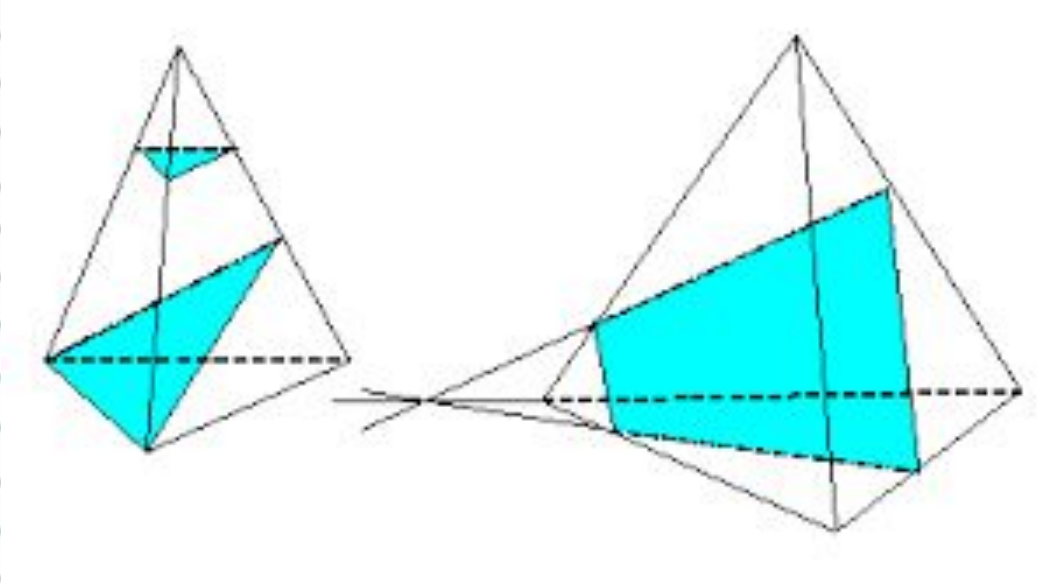

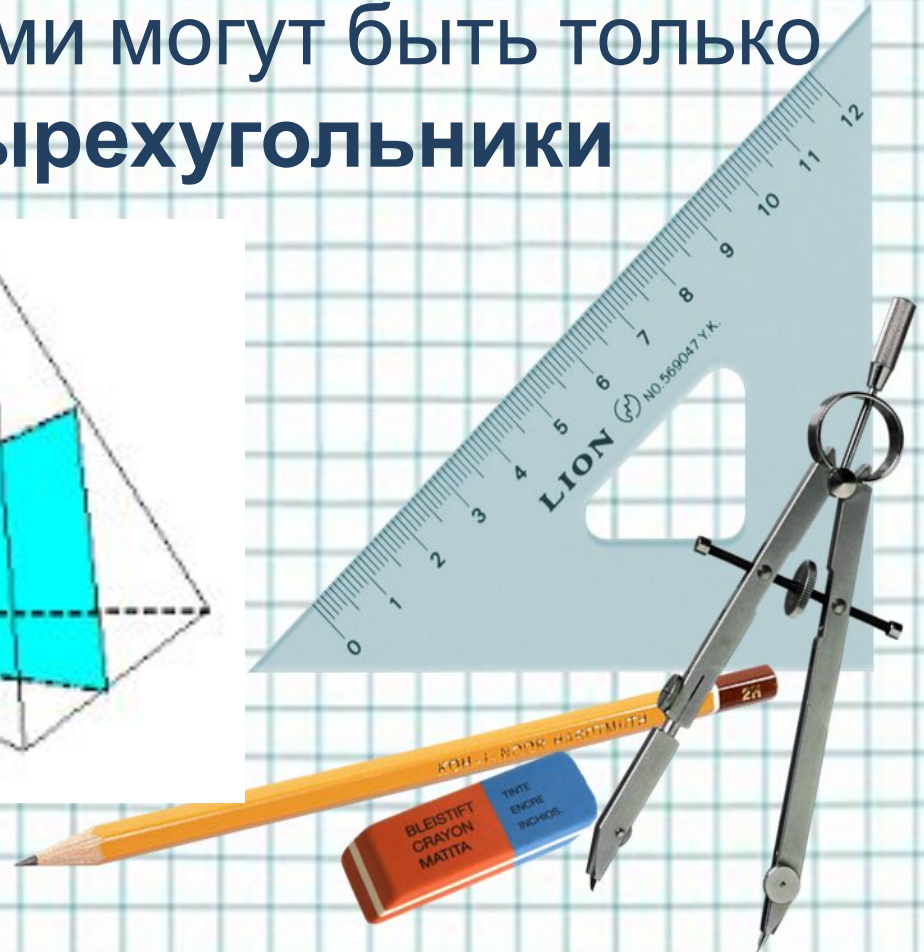

Так как тетраэдр имеет только четыре грани, то его сечениями могут быть только **треугольники и четырехугольники**

# Задачи на построение сечений тетраэдра

**Задача 1.**

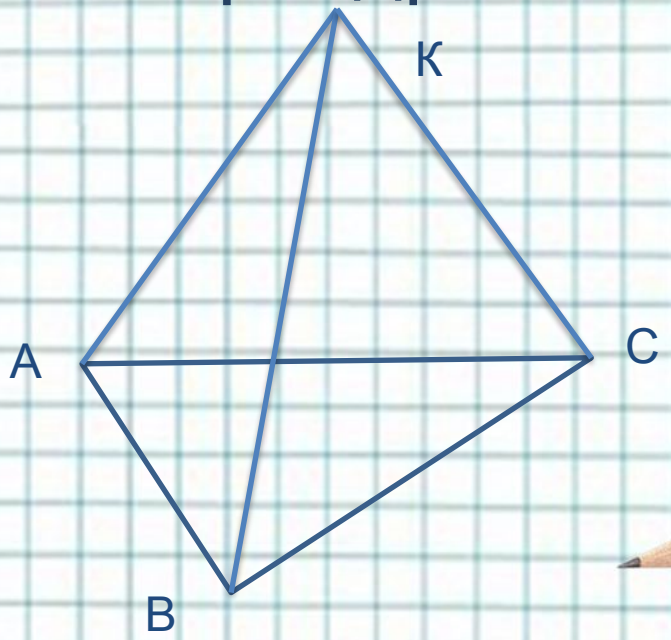

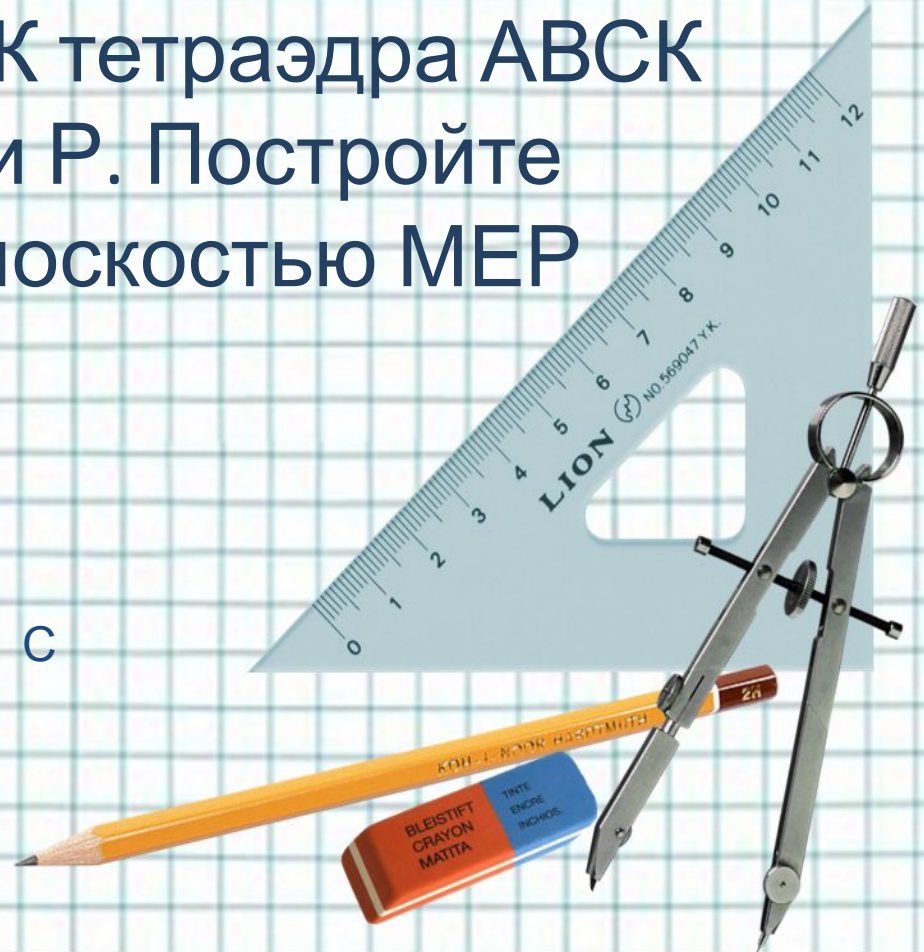

На ребрах АВ, ВК и СК тетраэдра АВСК отмечены точки М, Е и Р. Постройте сечение тетраэдра плоскостью МЕР

# Задачи на построение сечений тетраэдра

**Задача 2.**

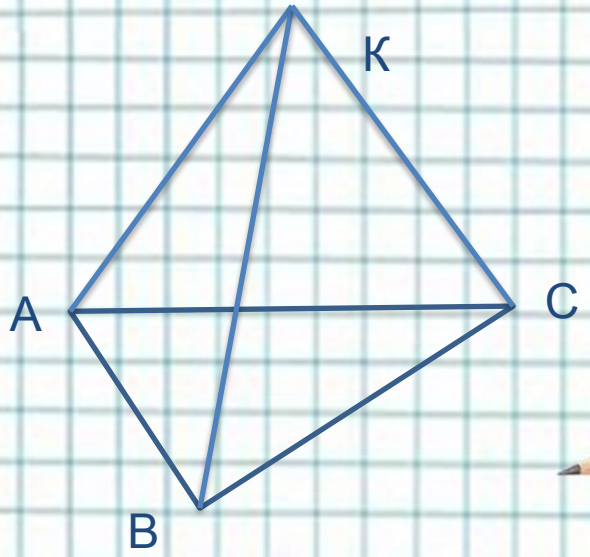

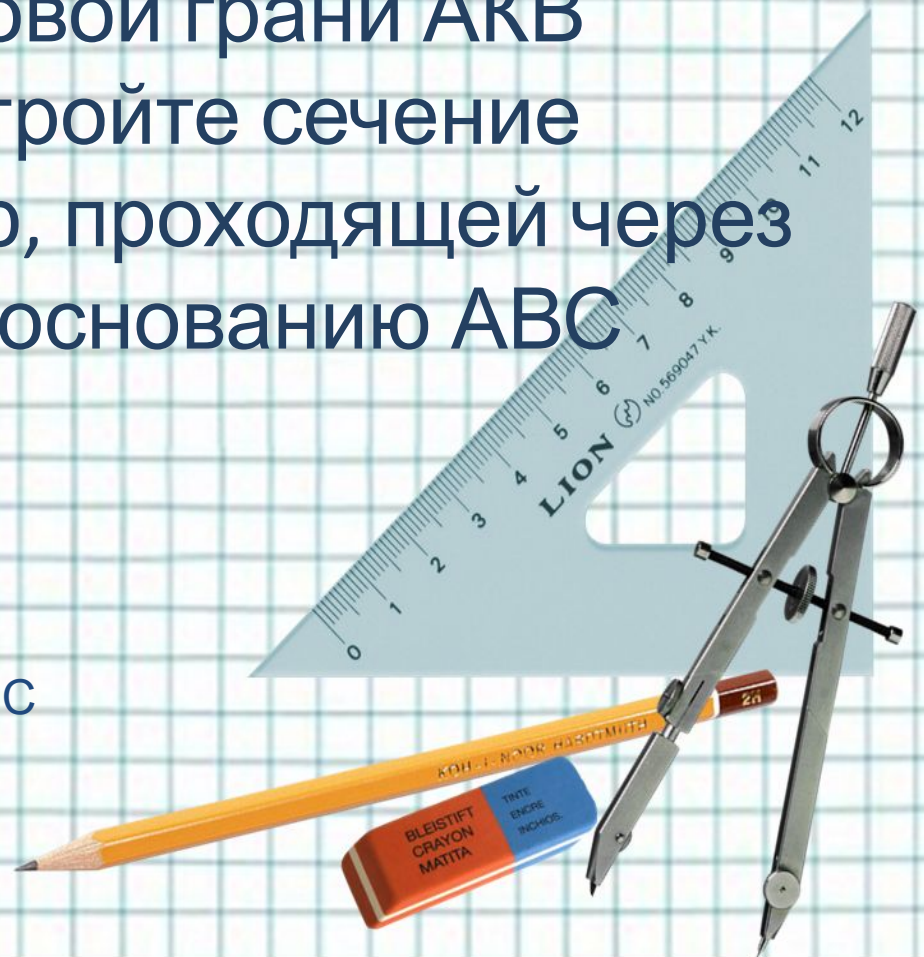

Точка М лежит на боковой грани АКВ тетраэдра КАВС. Постройте сечение тетраэдра плоскостью, проходящей через точку М параллельно основанию АВС

# Домашнее задание

П. 12 с. 24-25,

П. 14 с. 27-29

Задачи:

№ 71, 72

Принести развертку тетраэдра

#инстагеом10

Найти и запечатлеть применение тетраэдра в архитектуре и в жизни

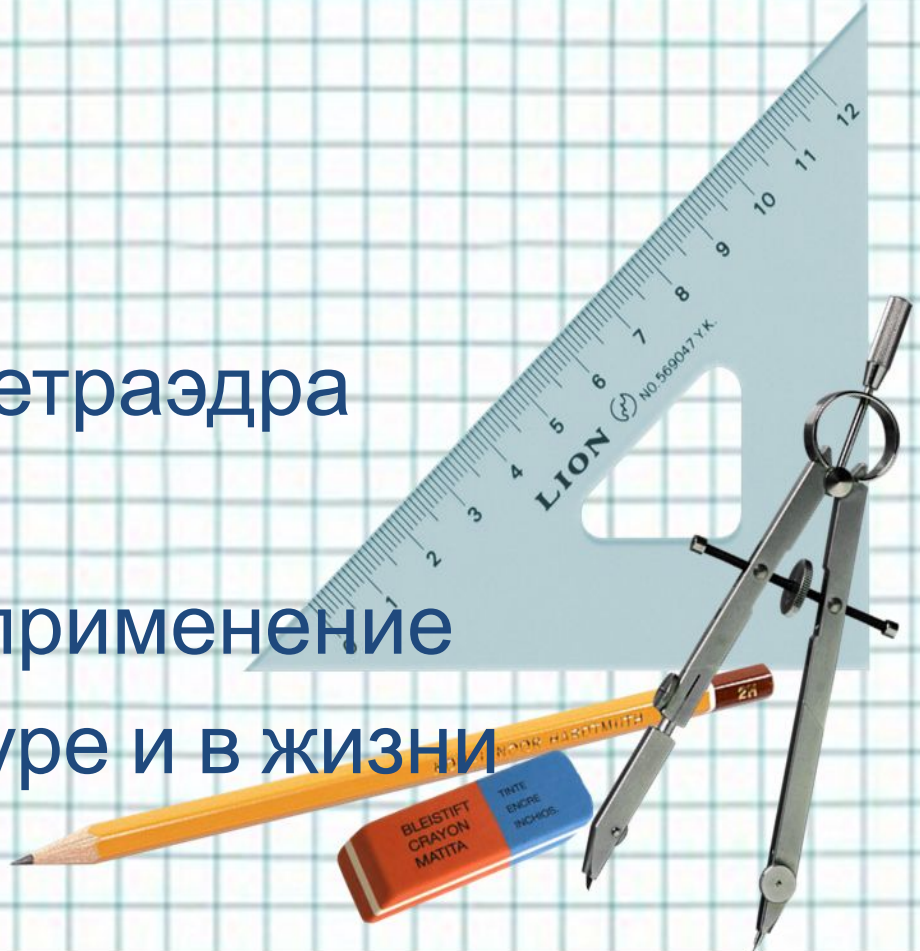