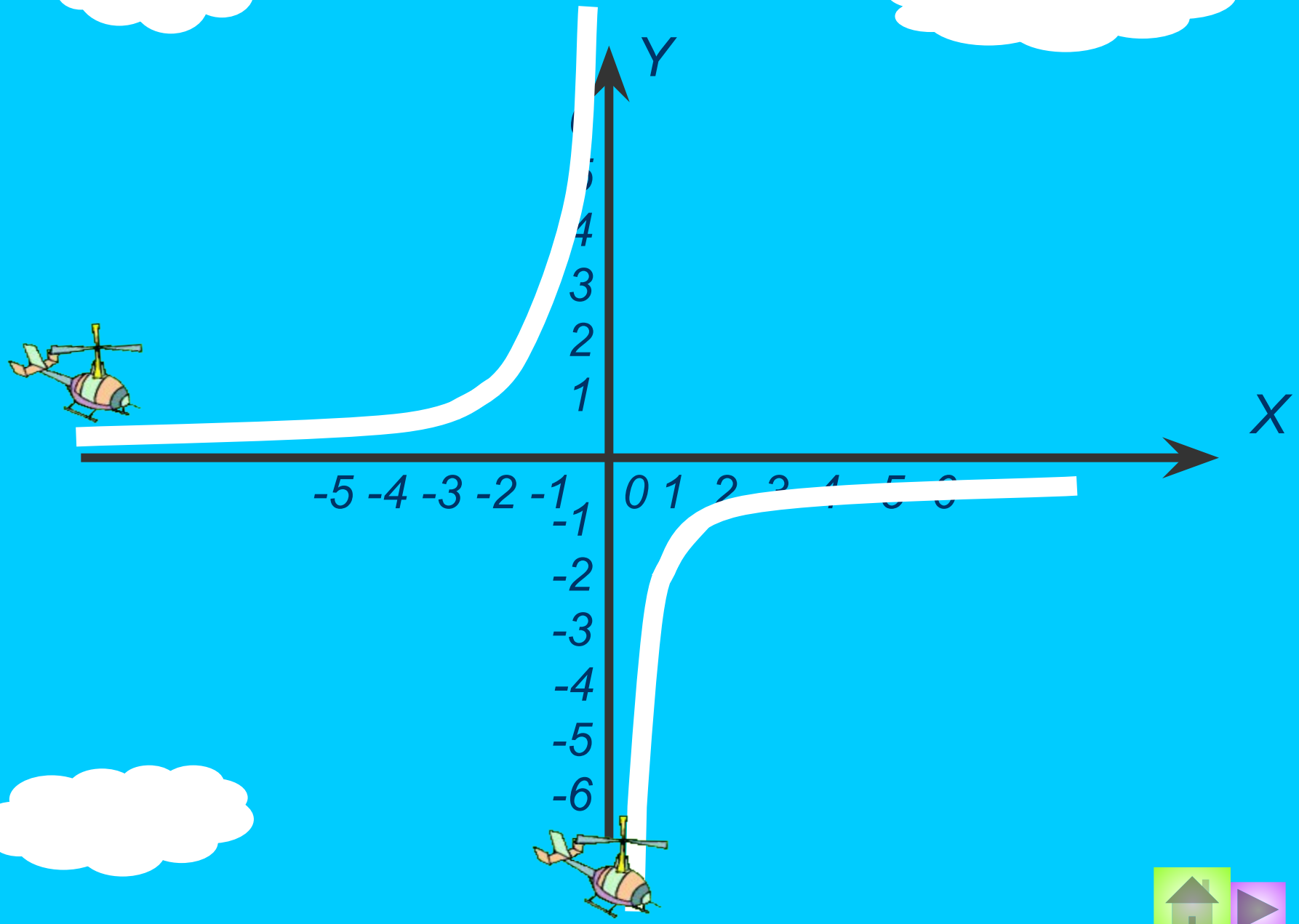

Функция $y = \frac{k}{x}$,

её свойства и график.

Y
X
4
3
2
1
-5 -4 -3 -2 -1
0 1
-1
-2
-3
-4
-5
-6

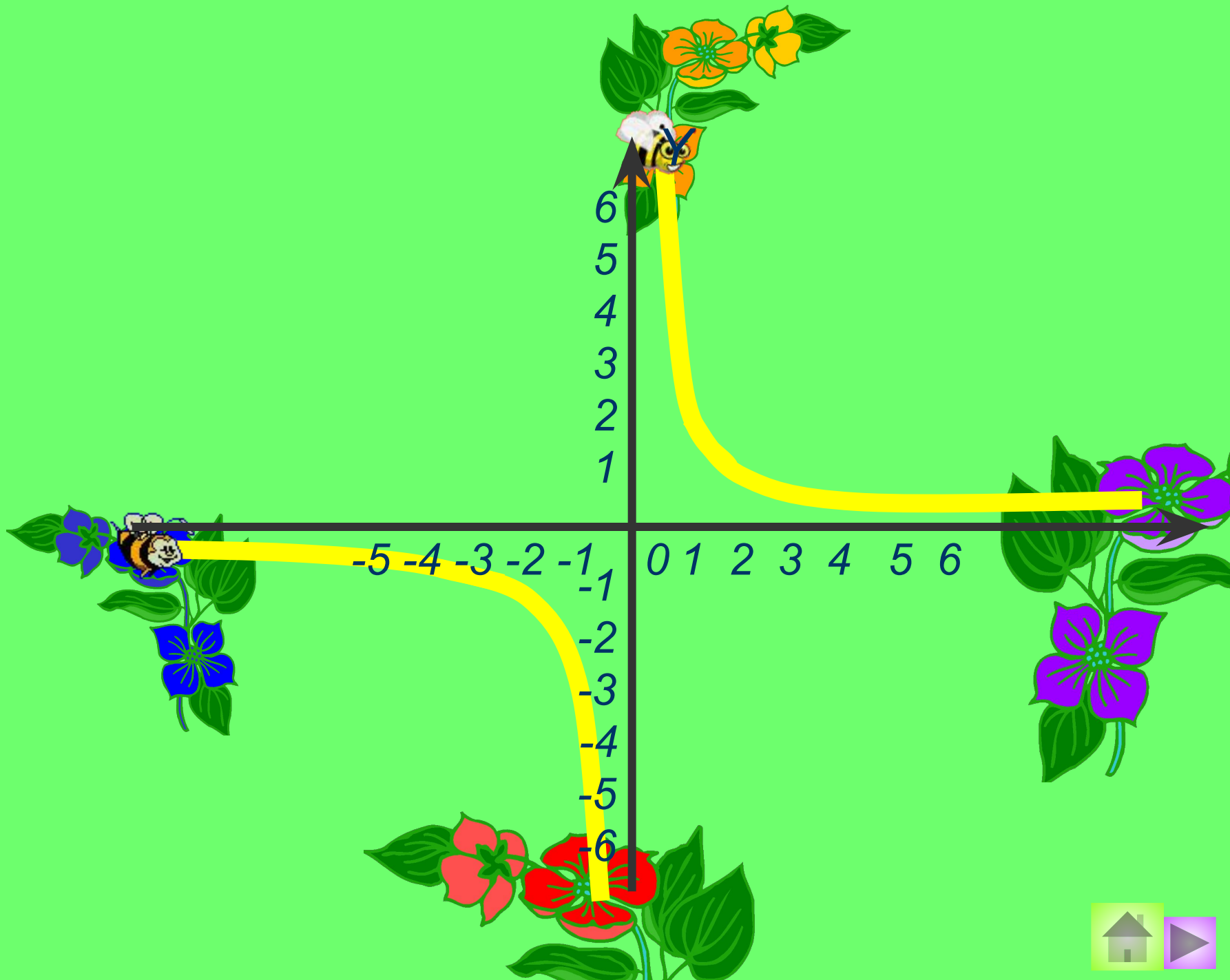
y
6
5
4
3
2
1
-5 -4 -3 -2 -1
0 1 2 3 4 5 6
-1
-2
-3
-4
-5
-6

$$y = \frac{k}{x}$$ - обратная пропорциональность, где $k \neq 0$ – заданное число.

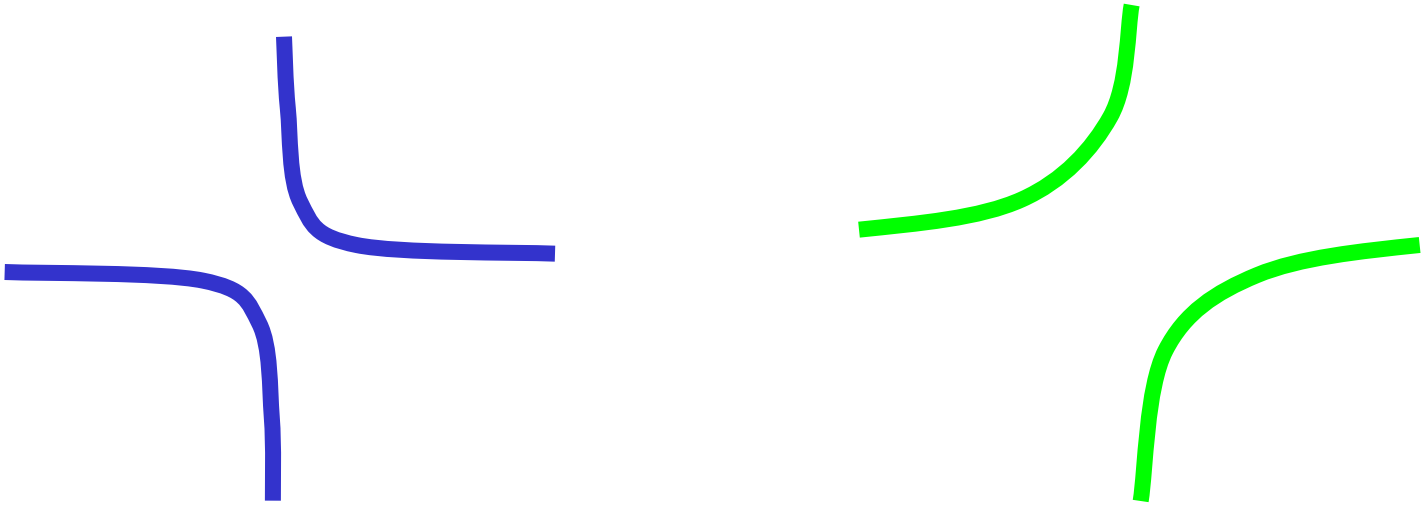

Графиком является гипербола

Построим график функции:

$$y = \frac{1}{x}$$

$$x \neq 0$$

x	$-\frac{1}{4}$	$-\frac{1}{2}$	-1	-2	-4	-6
y	-4	-2	-1	$-\frac{1}{2}$	$-\frac{1}{4}$	$-\frac{1}{6}$

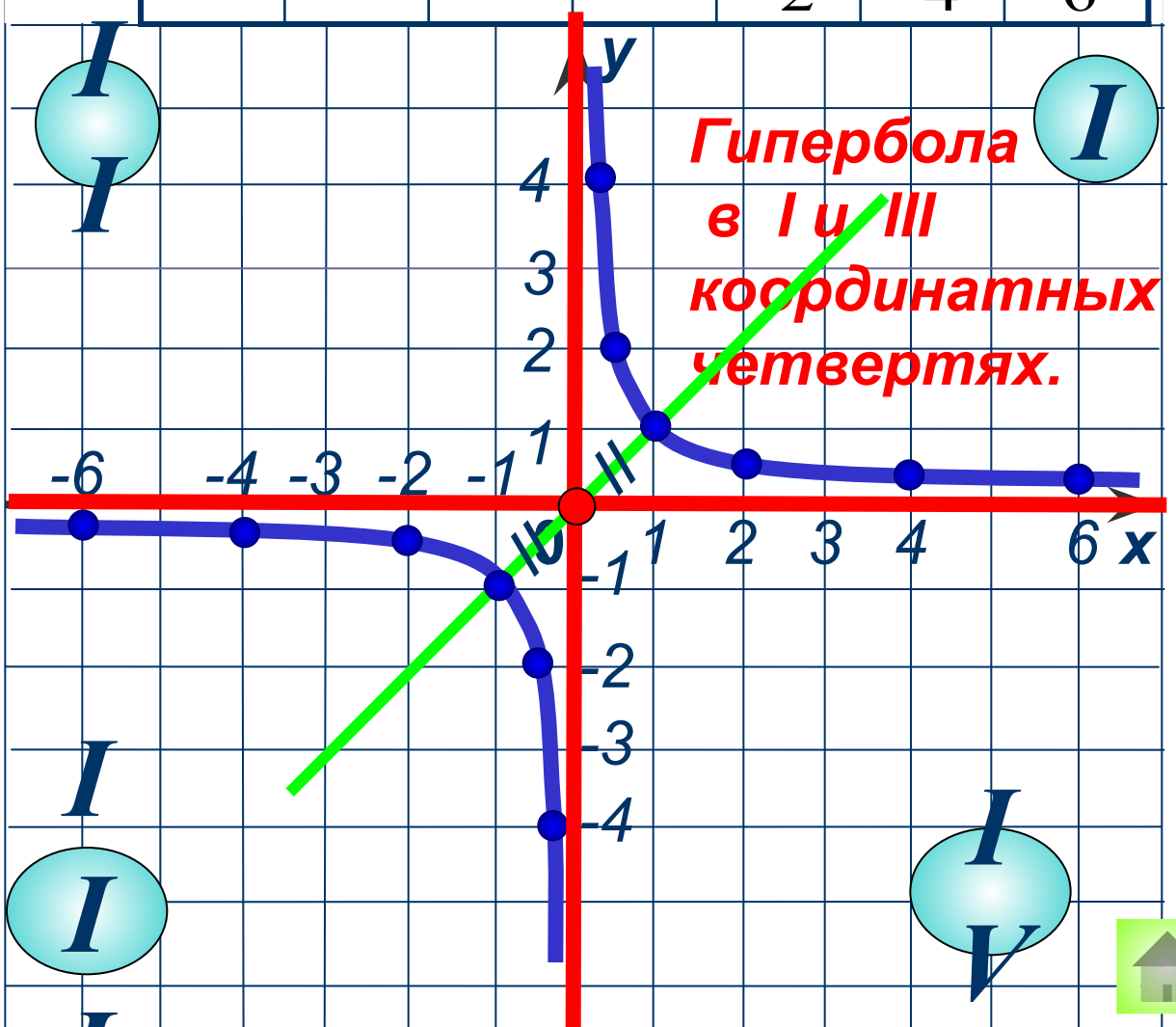

Гипербола симметрична относительно начала координат.

Ось x и ось y – асимптоты гиперболы.

Свойства функции $y=\frac{k}{x}$, где $k>0$:

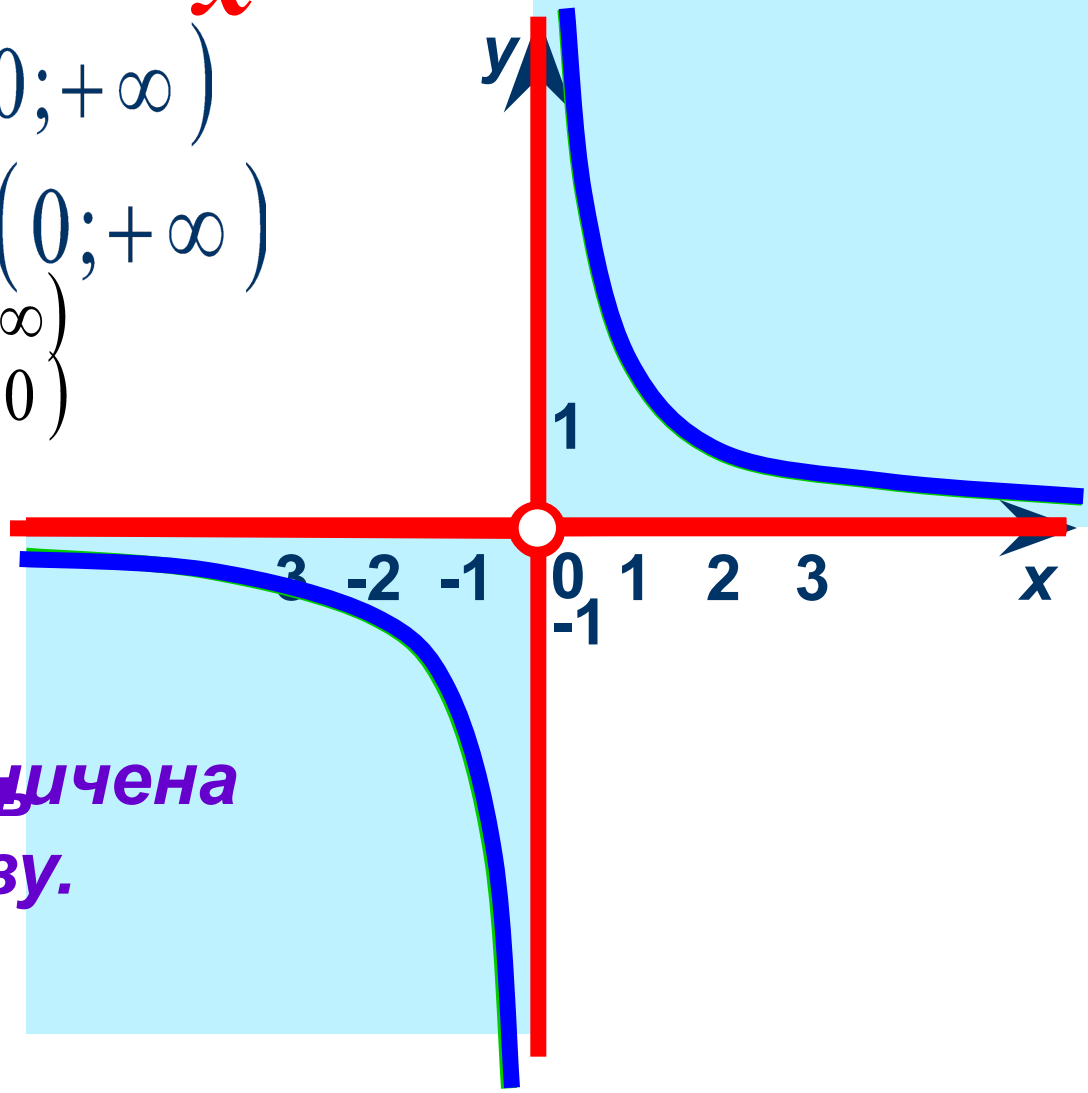

1. Область определения $D(y)=(-\infty;0)\cup(0;+\infty)$
2. Область значений $E(y)=(-\infty;0)\cup(0;+\infty)$
3. $y>0$, если $x\in(0;+\infty)$
   $y<0$, если $x\in(-\infty;0)$
4. Функция убывает при $x\in(-\infty;0)\cup(0;+\infty)$
5. Ограниченность
   Функция не ограничена ни сверху, ни снизу.
6. $y_{наим.}$ = НЕТ
   $y_{наиб.}$ = НЕТ
7. Непрерывность
   Претерпевает разрыв при $x = 0$.

Построим график функции:

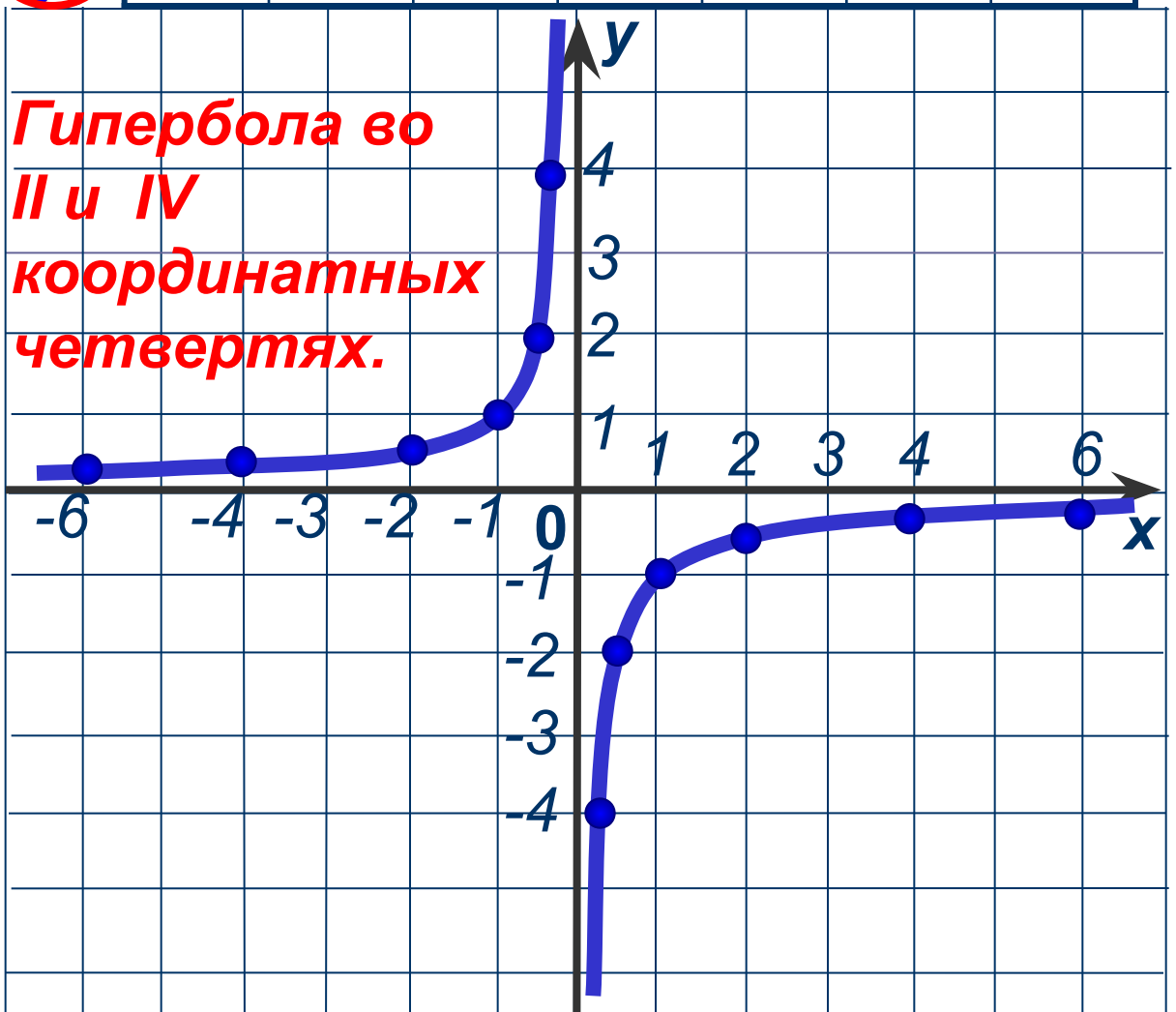

$$y = -\frac{1}{x}$$

$$x \neq 0$$

x	$-\frac{1}{4}$	$-\frac{1}{2}$	-1	-2	-4	-6
y	-4	-2	-1	$-\frac{1}{2}$	$-\frac{1}{4}$	$-\frac{1}{6}$

Свойства функции $y=\frac{k}{x}$, где $k<0$:

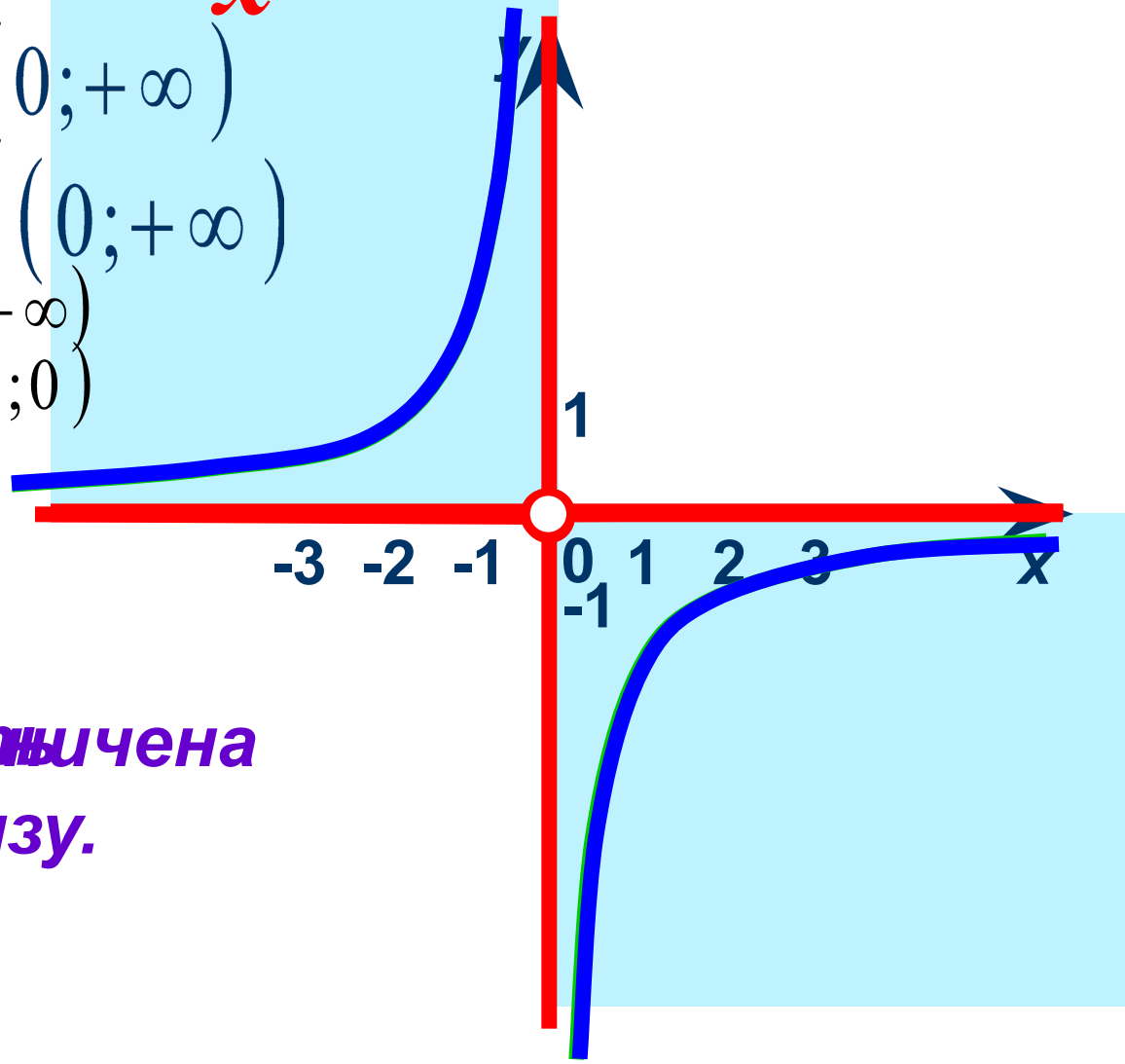

1. Область определения $D(y)=(-\infty;0)\cup(0;+\infty)$
2. Область значений $E(y)=(-\infty;0)\cup(0;+\infty)$
3. $y>0$, если $x\in(0;+\infty)$
   $y<0$, если $x\in(-\infty;0)$
4. Функция возрастает при $x\in(-\infty;0)\cup(0;+\infty)$
5. Функция не ограничена ни сверху, ни снизу.
6. $y_{наим.}=$ НЕТ
   $y_{наиб.}=$ НЕТ
7. Прерывается разрыв при $x = 0$.

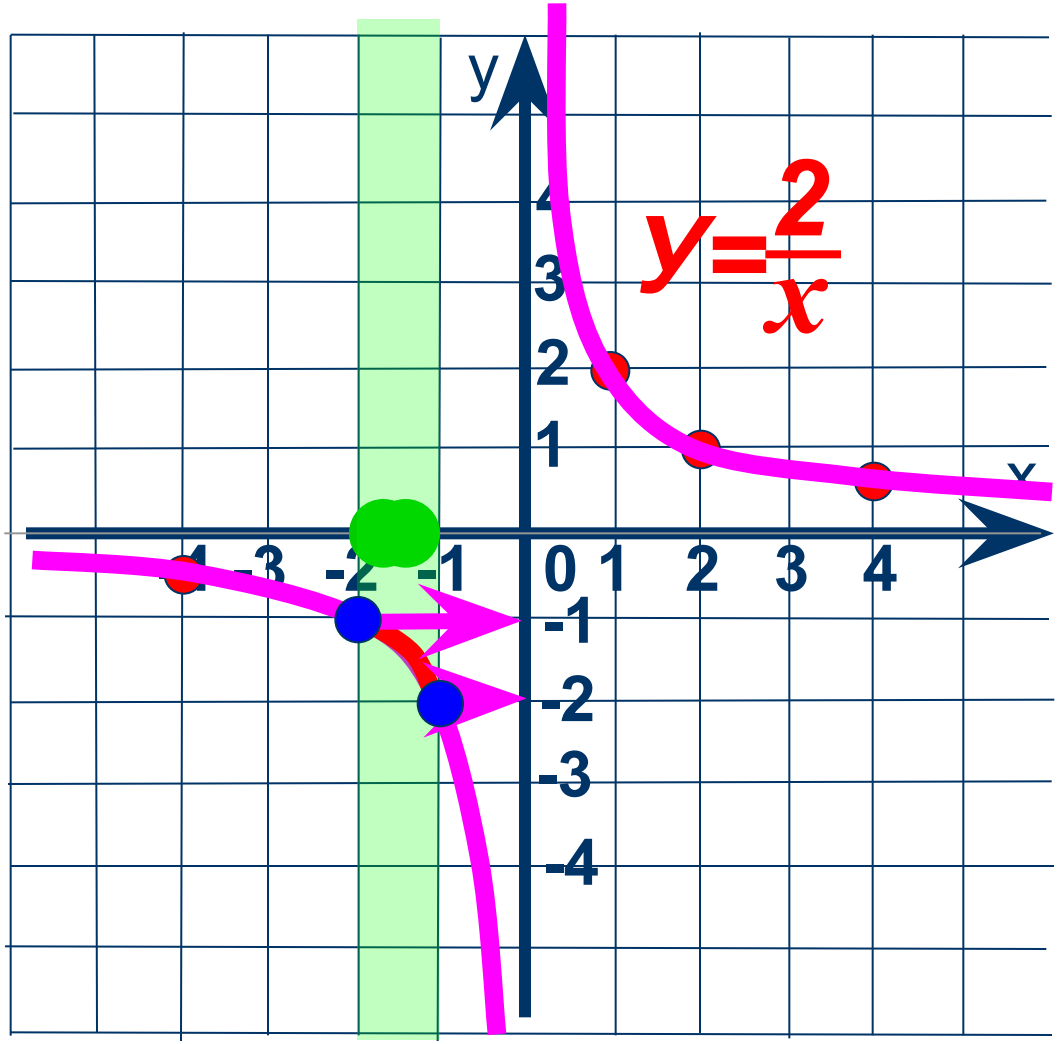

Найдите $y_{наиб.}$ и $y_{наим.}$ функции $y=\frac{2}{x}$

на отрезке

$$[-2;-1]$$

$y_{наиб.}=-1$

$y_{наим.}=-2$

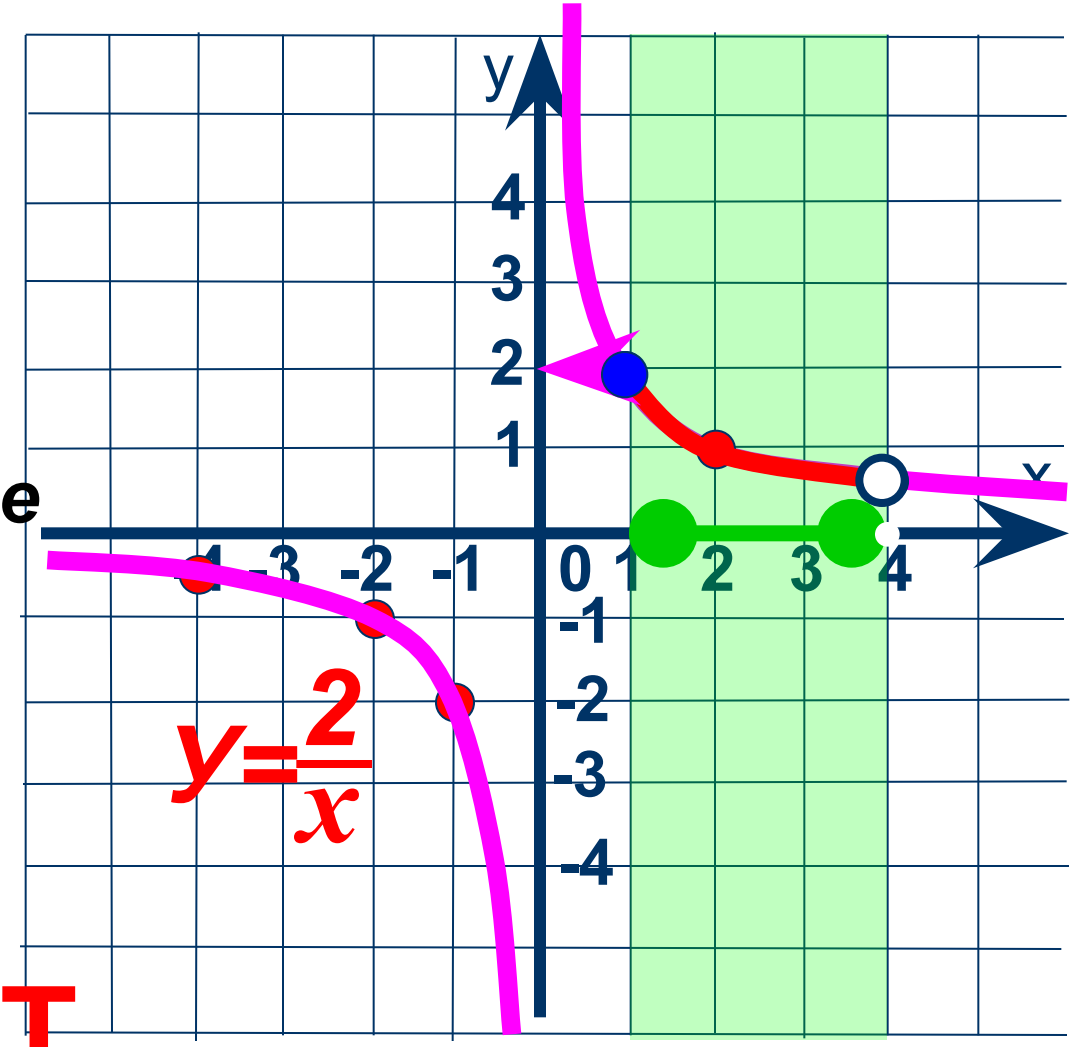

Найдите $y_{наиб.}$ и $y_{наим.}$ функции $y=\frac{2}{x}$ на полуинтервале

$$[1;4)$$

$y_{наиб.} = 2$

$y_{наим.}$ = НЕТ

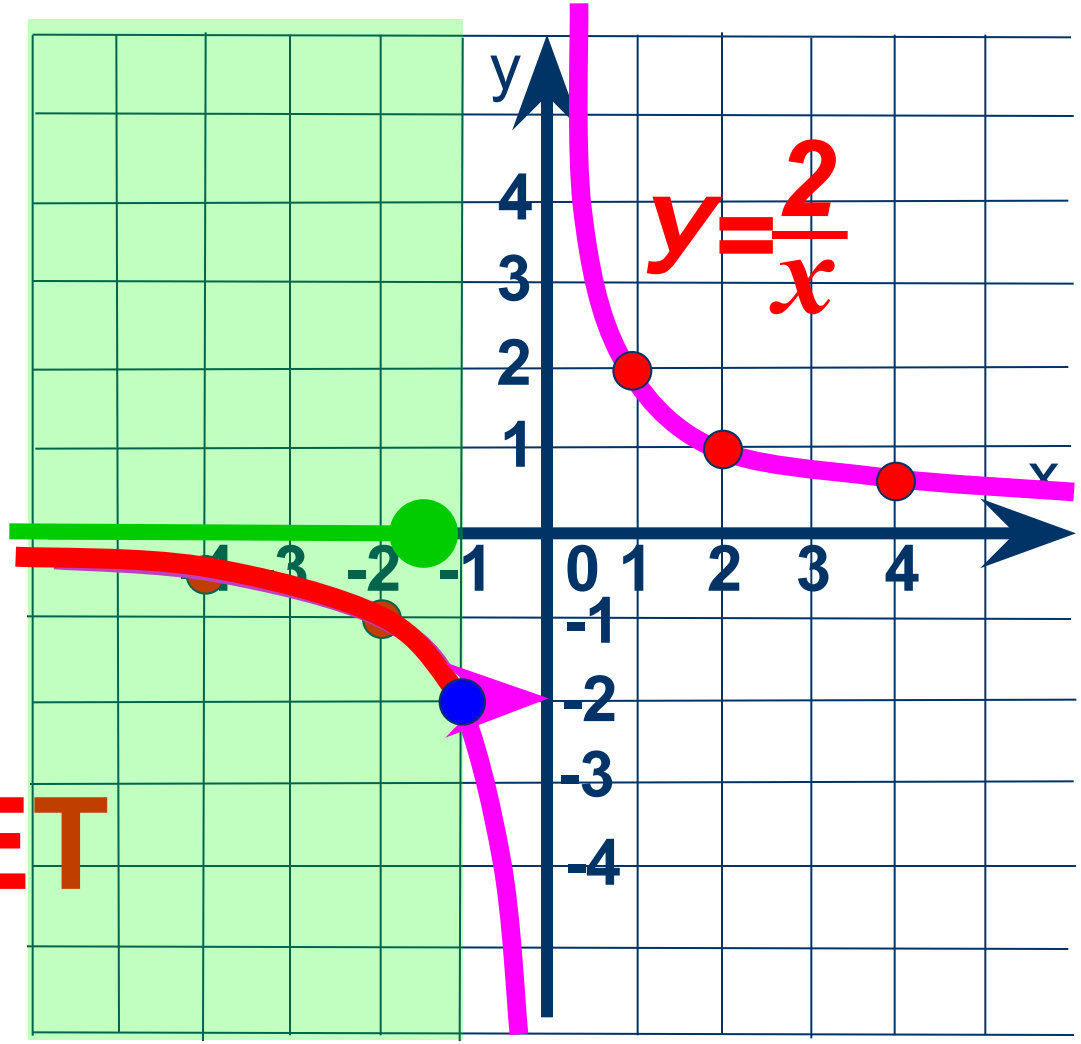

Найдите $y_{наиб.}$ и $y_{наим.}$ функции $y=\frac{2}{x}$

на луче

$$\left(-\infty;-1\right]$$

$y_{наиб.}$ = НЕТ

$y_{наим.}$ = -2

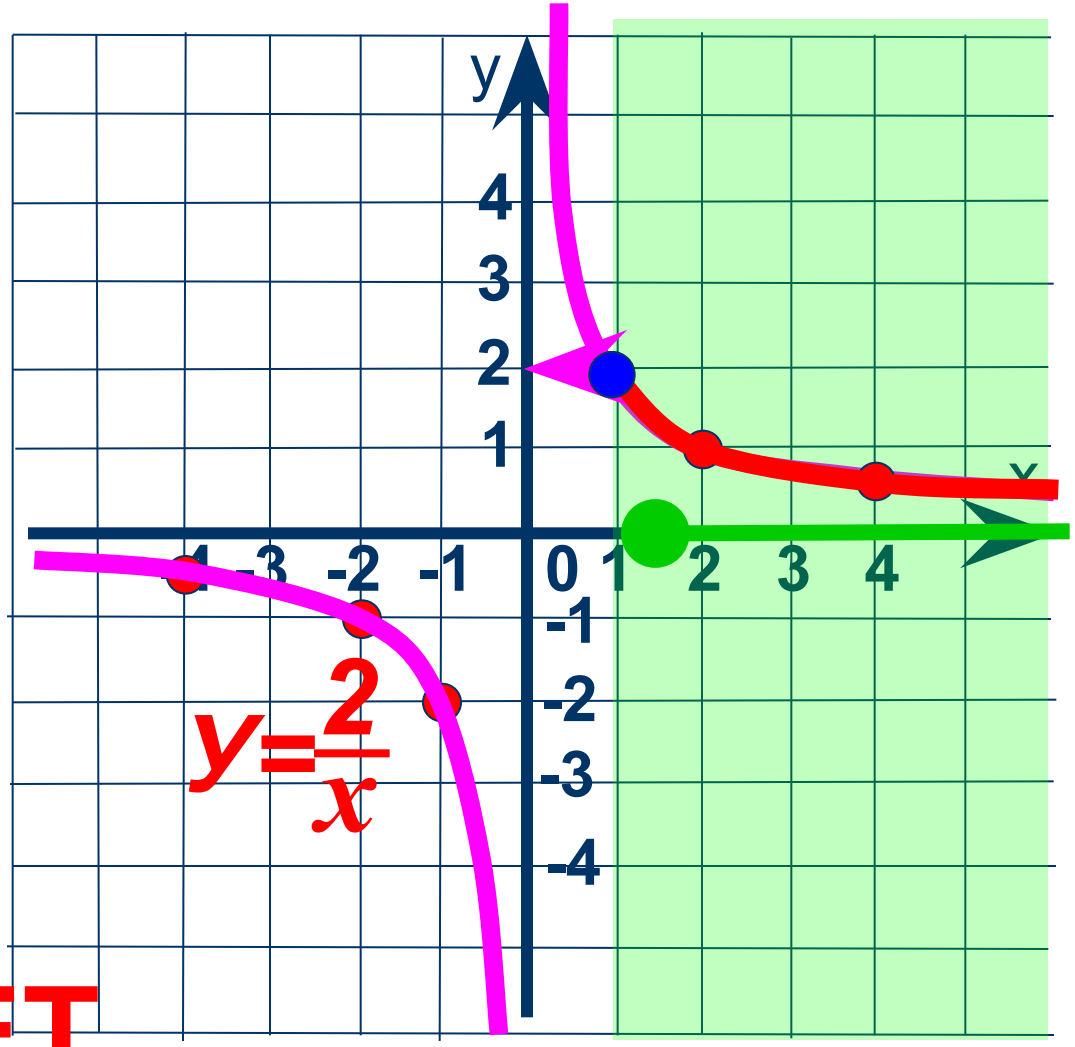

Найдите $y_{наиб.}$ и $y_{наим.}$ функции $y=\frac{2}{x}$

на луче

$$[1;+\infty)$$

$y_{наиб.} = 2$

$y_{наим.} =$ НЕТ

Решить графически уравнение:

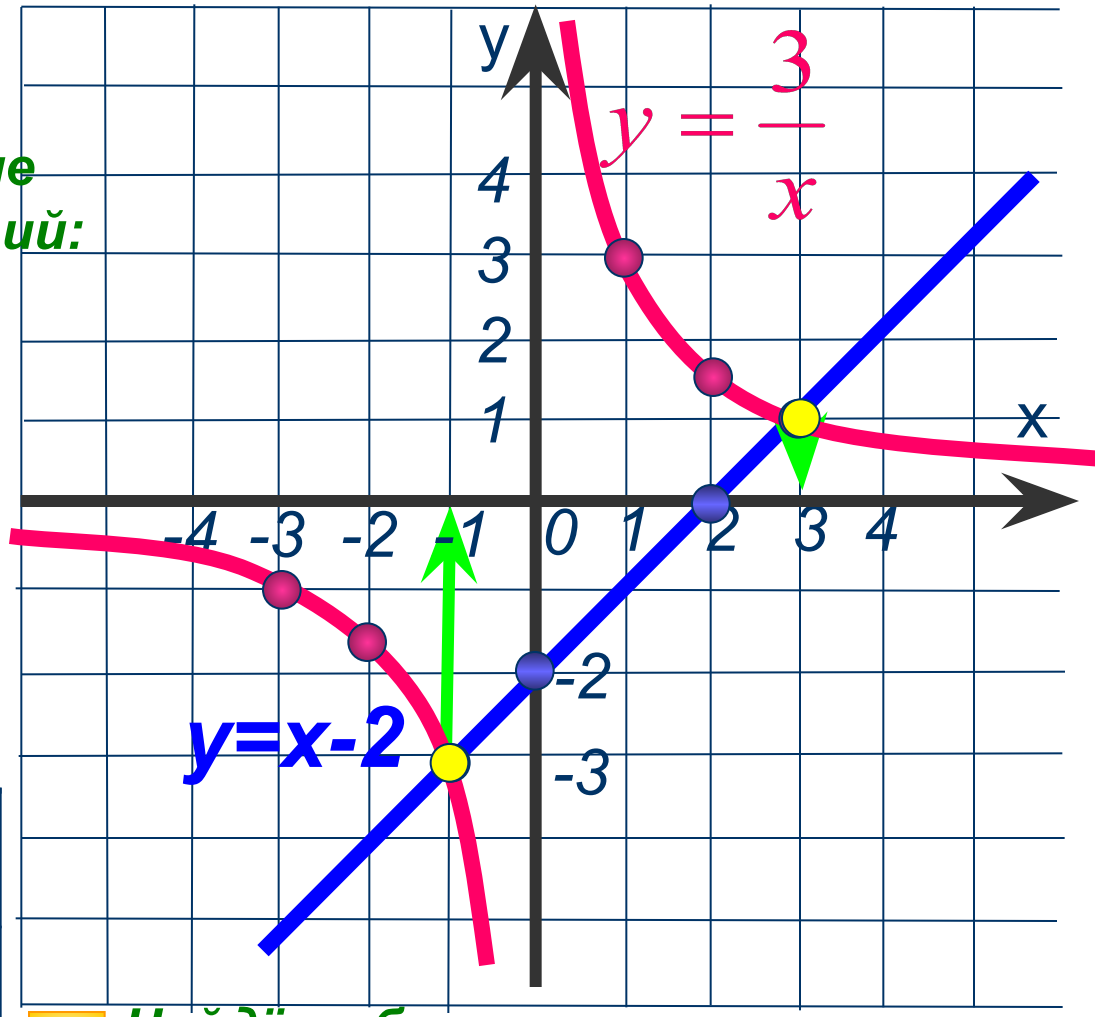

$$x - 2 = \frac{3}{x}$$

1 Построим в одной системе координат графики функций:

y=x-2

x	0	2
y	-2	0

$$y = \frac{3}{x}$$

x	1	2	3	-1	-2	-3
y	3	1,5	1	-3	-1,5	-1

2 Найдём абсциссы точек пересечения графиков

3 ОТВЕТ: **x=-1, x=3**

Решить графически уравнение:

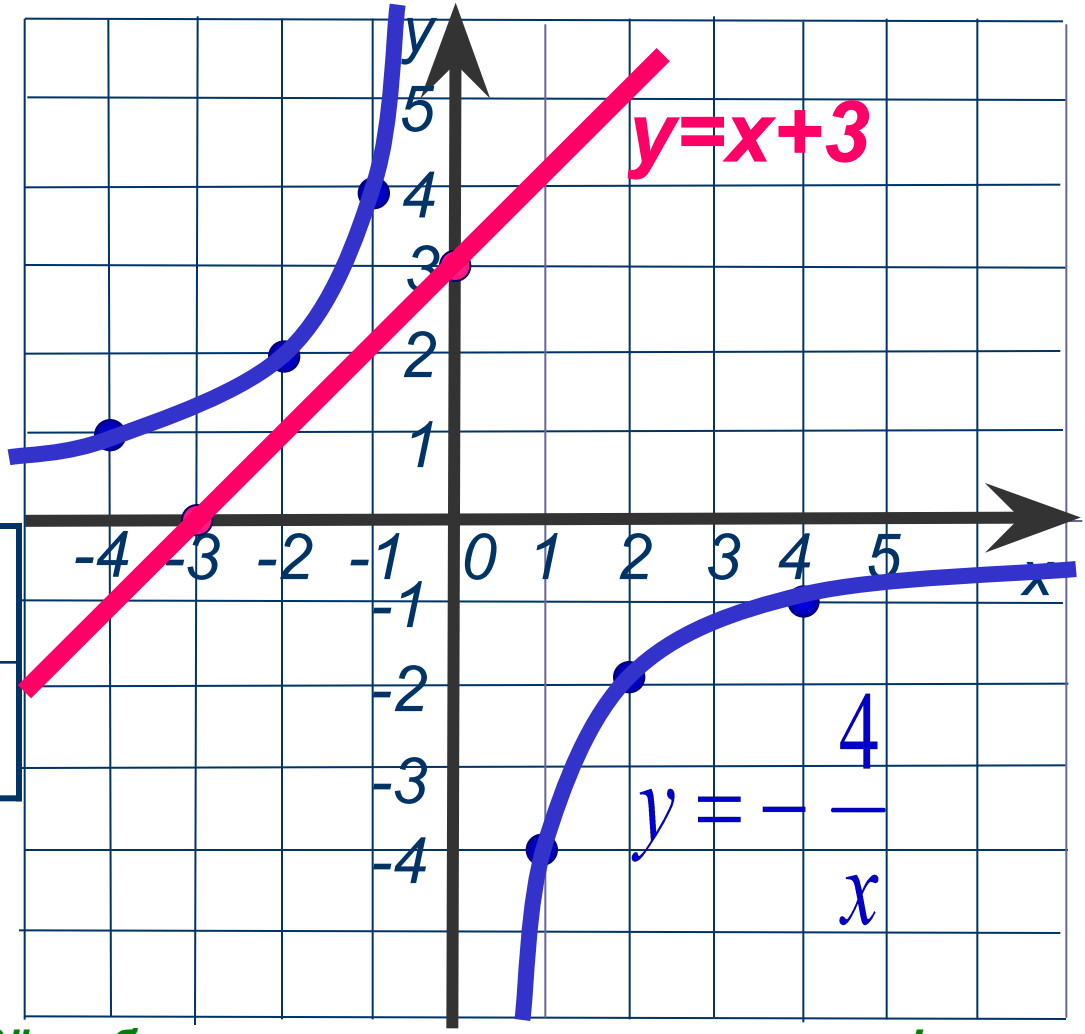

$$-\frac{4}{x} = x + 3$$

1 Построим в одной с. к. графики функций:

$$y = -\frac{4}{x}$$

x	1	2	4	-1	-2	-4
y	-4	-2	-1	4	2	1

$y=x+3$

x	0	-3
y	3	0

2 Найдём абсциссы точек пересечения графиков

Нет точек пересечения

3 ОТВЕТ: **Нет корней**

Решить графически систему уравнений:

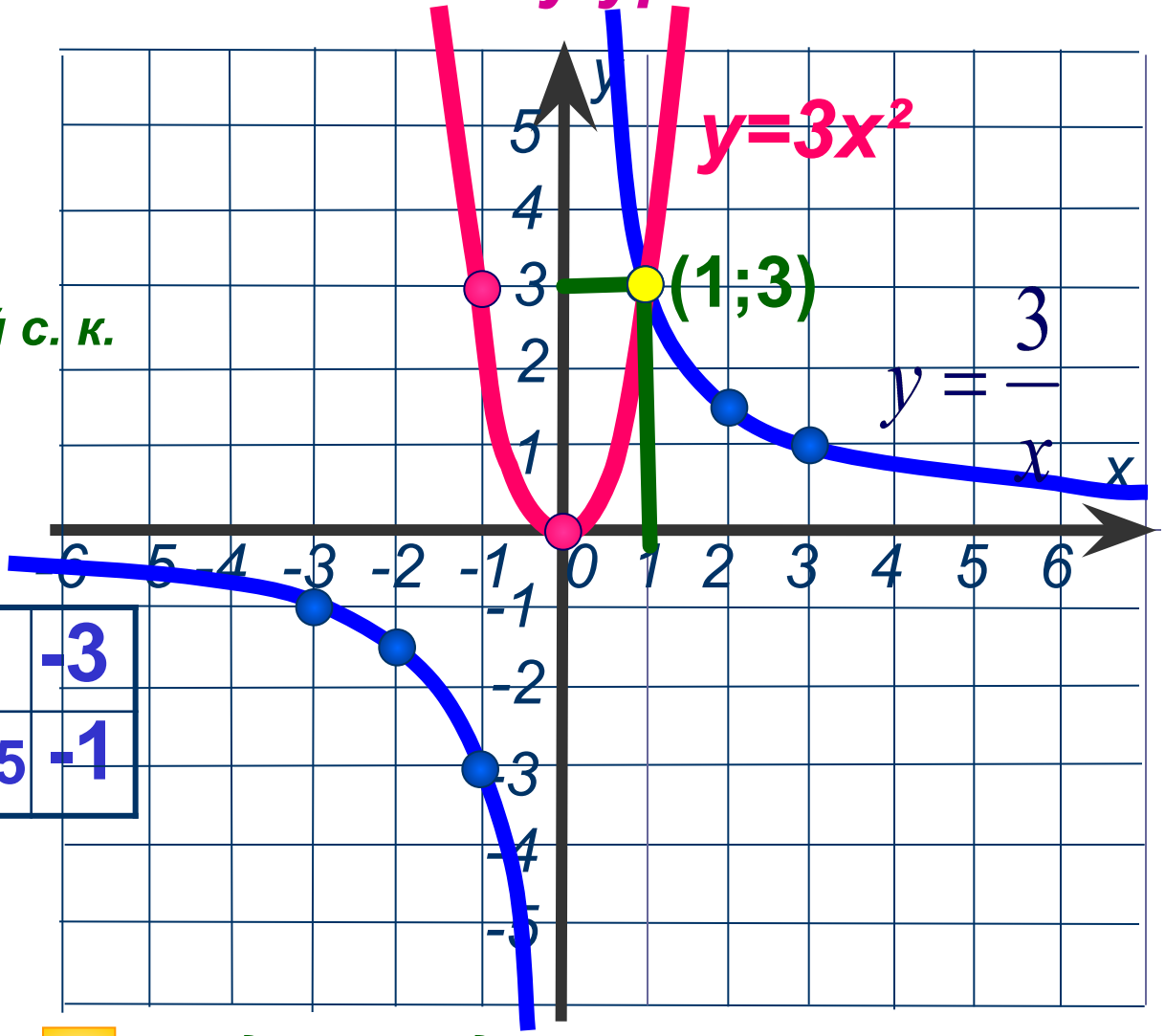

$$\begin{cases} y=\dfrac{3}{x} \\ y=3x^2 \end{cases}$$

1 Построим в одной с. к. графики функций:

$$y=\frac{3}{x}$$

x	1	2	3	-1	-2	-3
y	3	1,5	1	-3	-1,5	-1

$$y=3x^2$$

x	0	±1
y	0	3

2 Найдём координаты точек пересечения графиков

3 ОТВЕТ (1;3)

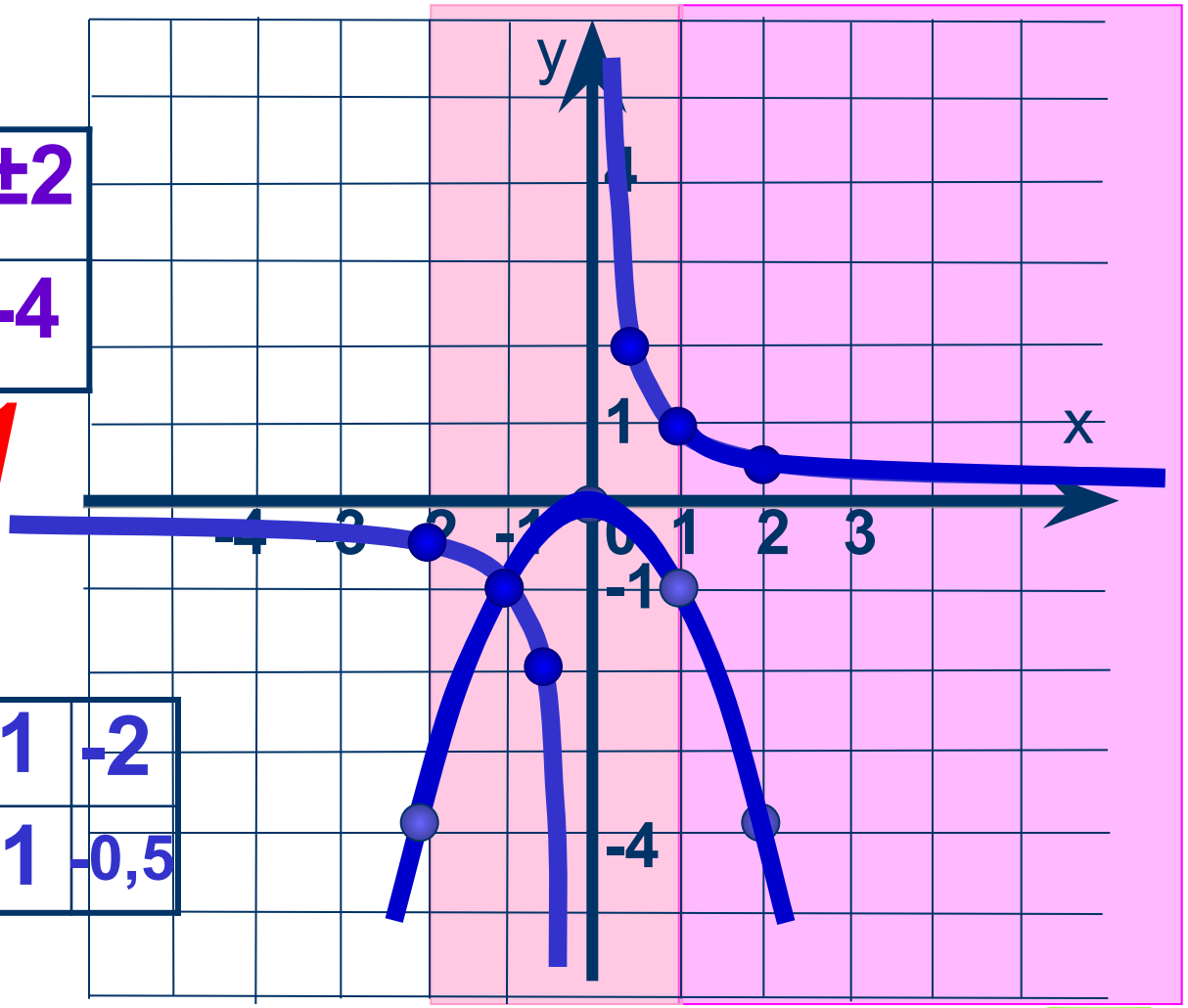

Постройте график функции

$$f(x)=\begin{cases} -x^2, \text{если } -2\le x\le 1 \\ \frac{1}{x}, \text{если } x>1 \end{cases}$$

и опишите её свойства.

$$f(x)=\begin{cases}-x^2, \text{если } -2\le x\le 1\\ \frac{1}{x}, \text{если } x>1\end{cases}$$

$y=-x^2$

x	0	±1	±2
y	0	-1	-4

$-2 \le x \le 1$

$y=\frac{1}{x}$

x	0,5	1	2	-0,5	-1	-2
y	2	1	0,5	-2	-1	-0,5

$x > 1$

Свойства функции:

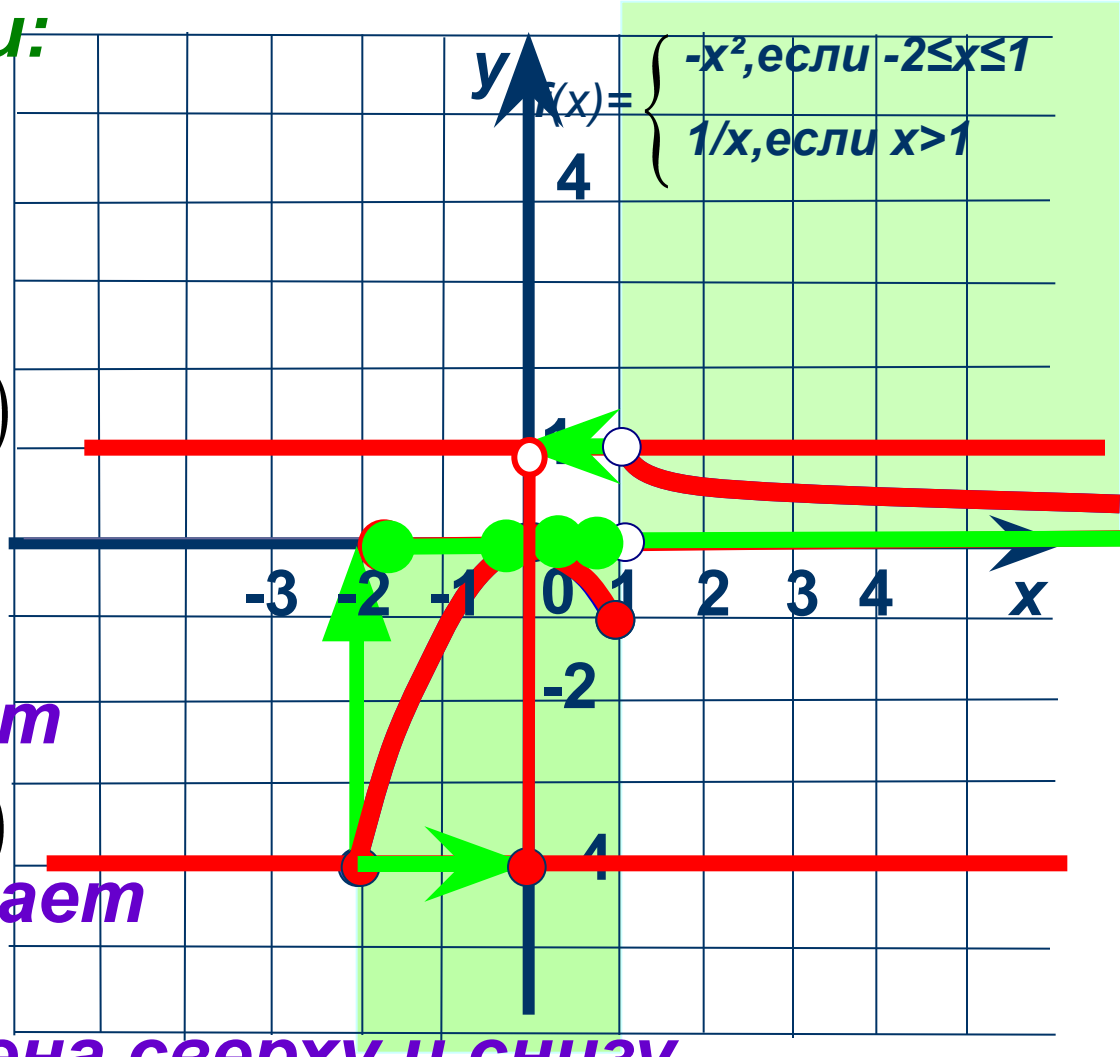

1. Область определения $D(f)=[-2;+\infty)$

2. Область значений $E(f)=[-4;1)$

3. $y=0$, если $x=0$

$y>0$, если $x\in(1;+\infty)$

$y<0$, если $x\in[-2;0)\cup(0;1]$

4. Функция убывает при $x\in[0;1]\cup(1;+\infty)$

Функция возрастает при $x\in[-2;0]$

5. Функция ограничена сверху и снизу.

6. $y_{наим.}=-4$ $y_{наиб.}=$ НЕТ

7. Непрерывна. Имеет разрыв при $x=1$.

Дома: Используя презентацию или учебник выучить свойства функции параграф 18. Решить: № 7; 9(а).