Математический диктант

1.

Определите вид треугольника

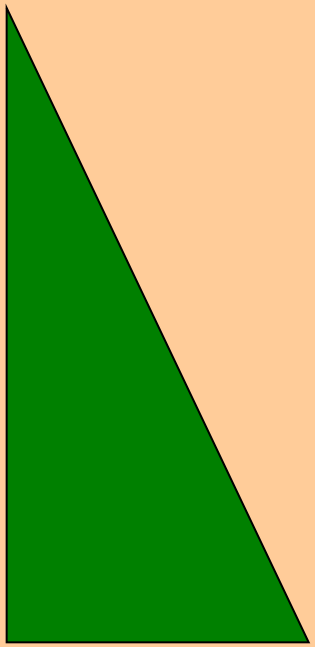

а)

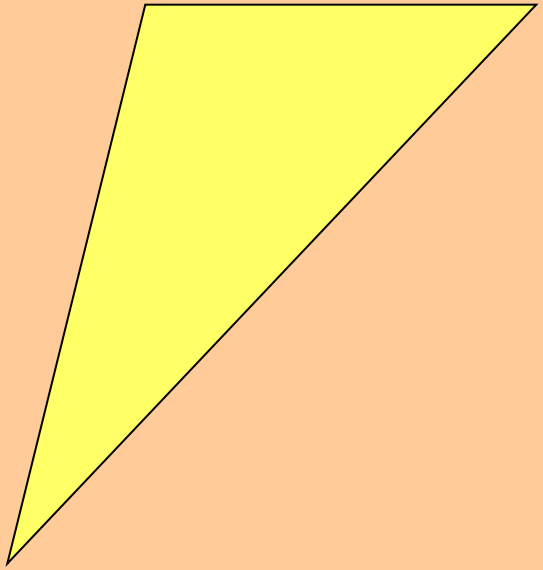

б)

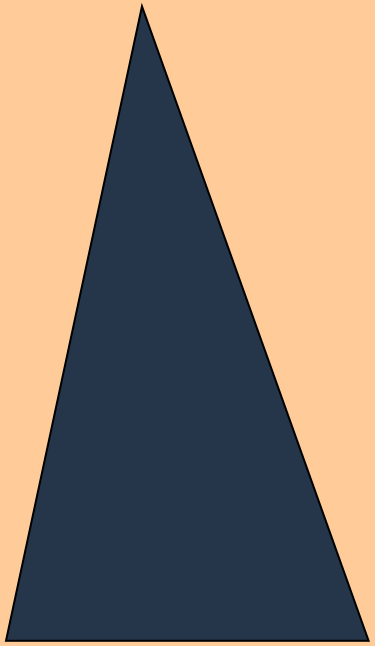

в)

Математический диктант

2.

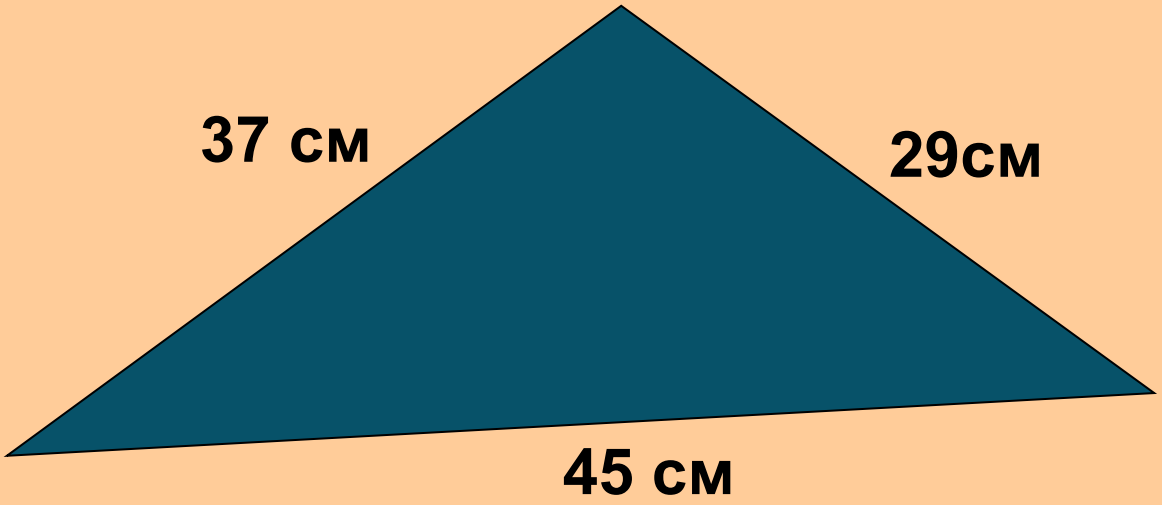

Найдите периметр треугольника

Математический диктант

3.

Существует ли треугольник со сторонами:

а) 7 см, 19 см, 11 см?

б) 3 см, 15 см, 17 см?

Проверьте себя:

1.

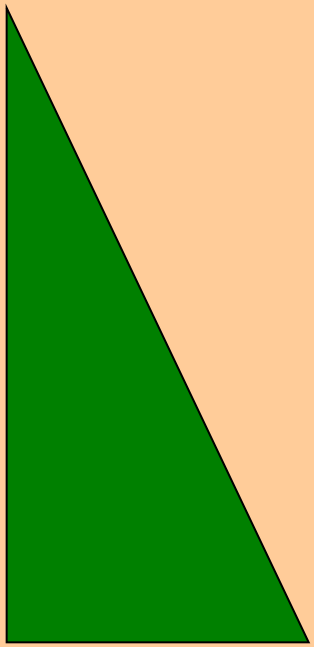

Определите вид треугольника

а)

прямоугольный

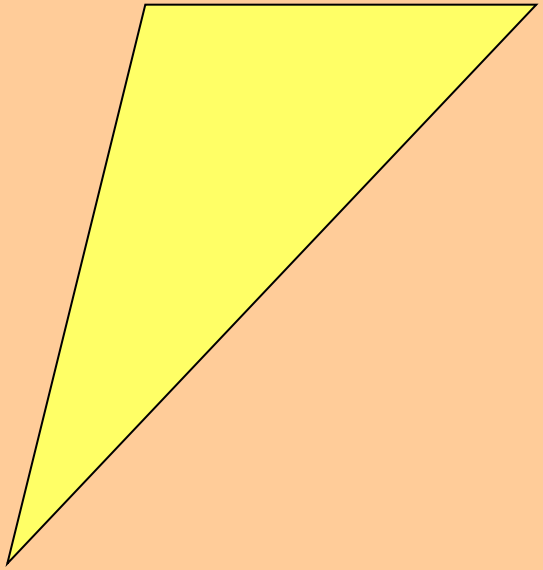

б)

тупоугольный

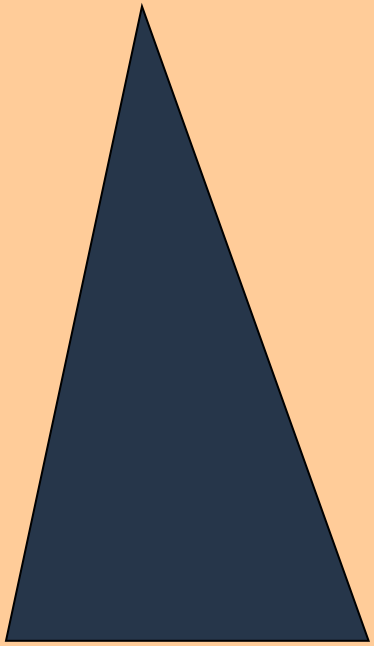

в)

остроугольный

Проверьте себя:

2.

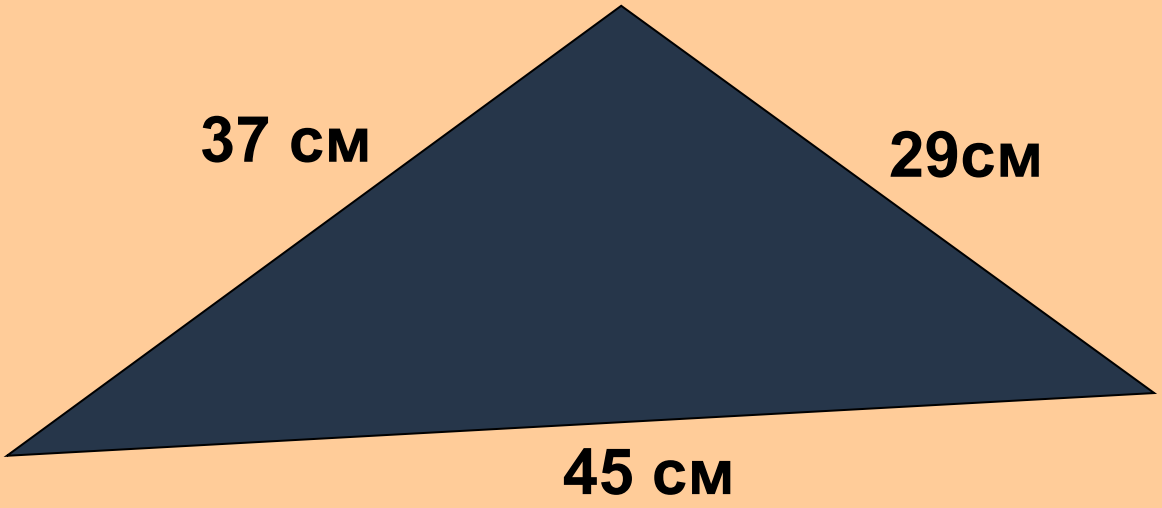

Найдите периметр треугольника

P = 37 + 29 + 45 = 111 см

Проверьте себя:

3.

Существует ли треугольник со сторонами:

а) 7 см, 19 см, 11 см?

нет

б) 3 см, 15 см, 17 см?

да