Тест 1

К некоторым заданиям текста предложено несколько вариантов ответа, из которых выберете тот, который считаете правильным, и обведите карандашом его номер. В других же заданиях требуется что-то дорисовать – сделайте это.

Задание 1

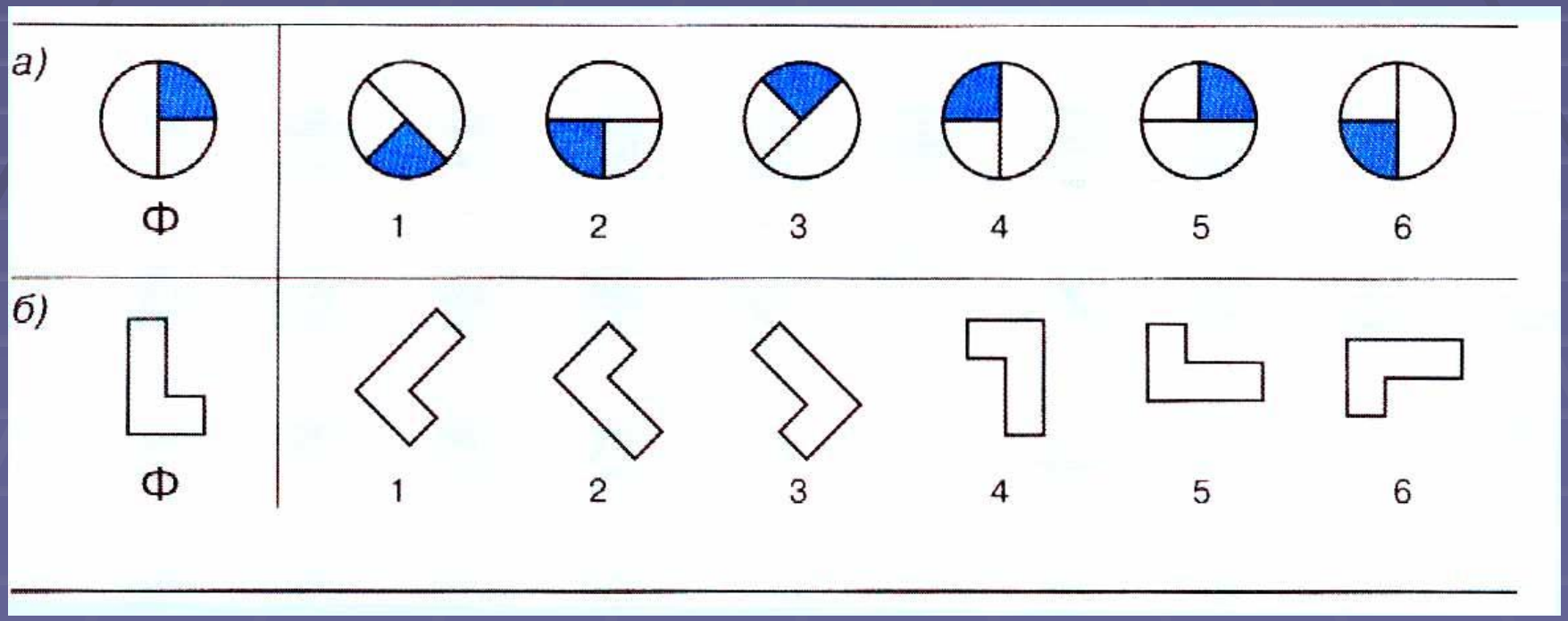

- Какие из этих фигур можно совместить с фигурой Ф, передвигая в плоскости листа?

Задание 2

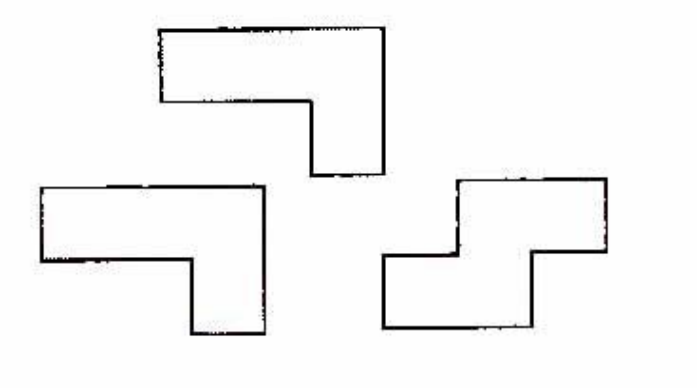

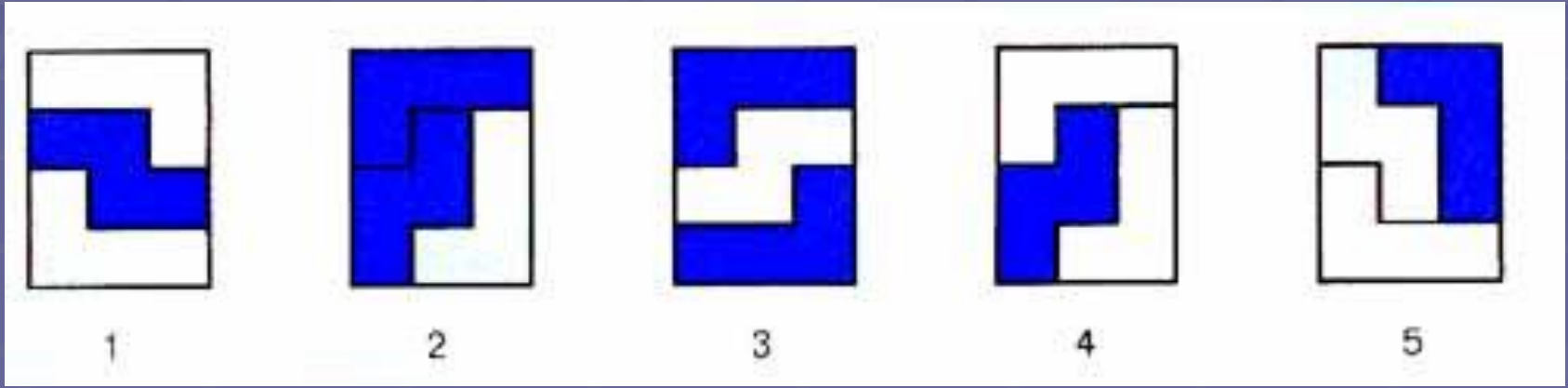

- Имеются три фигуры, вырезанные из бумаги. Каждая из них с одной стороны белая, а с другой – голубая. Какой из пяти прямоугольников нельзя сложить из данных фигур?

Задание 3

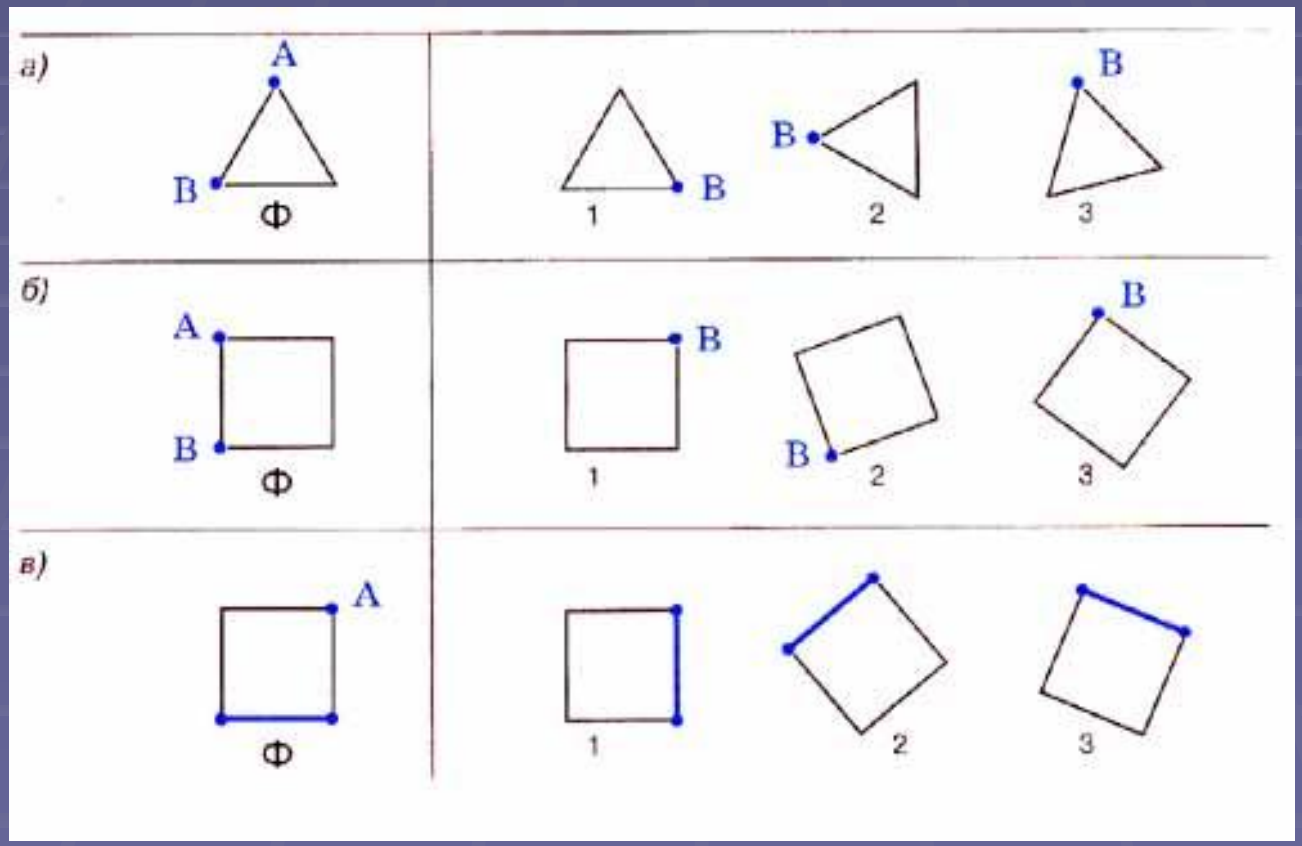

- Фигуру Ф повернули в плоскости листа. На рисунках 1-3 отметьте новое положение точки А.

Задание 4

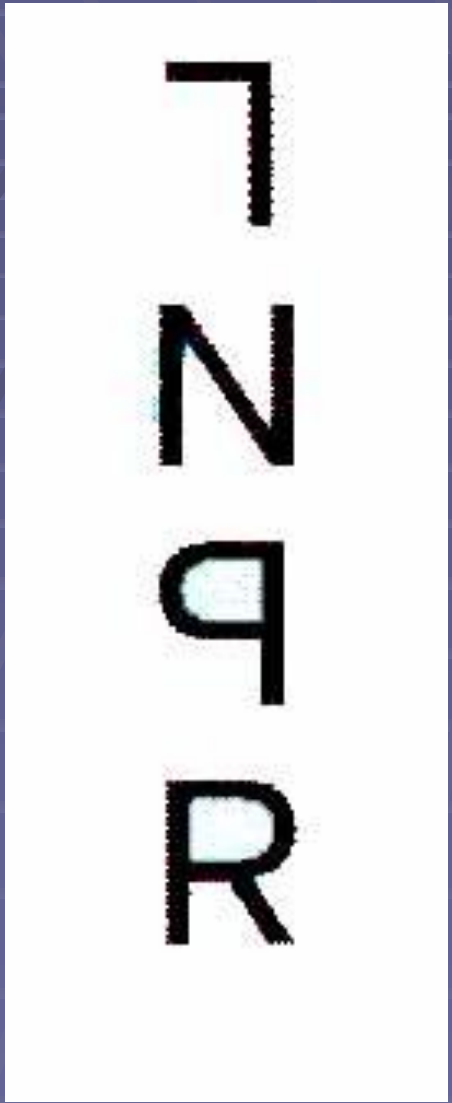

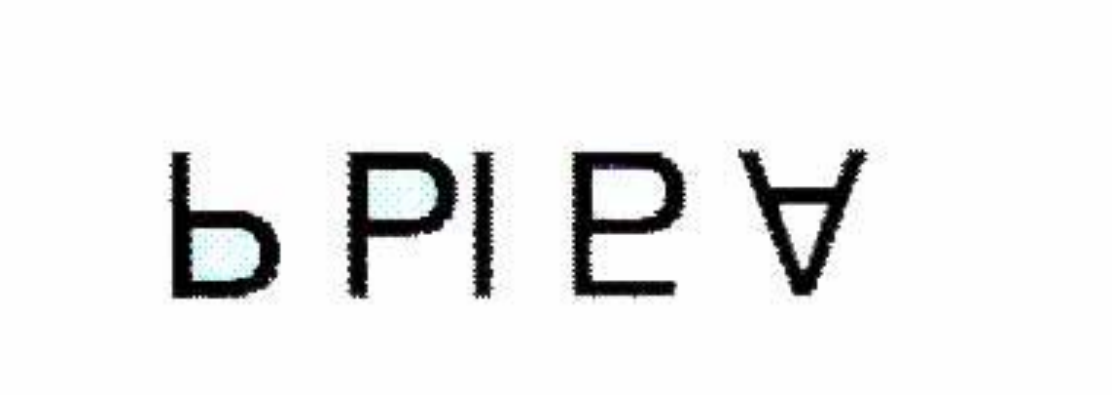

- Определите, зеркальным отражение какого слова является следующая запись:

Задание 5

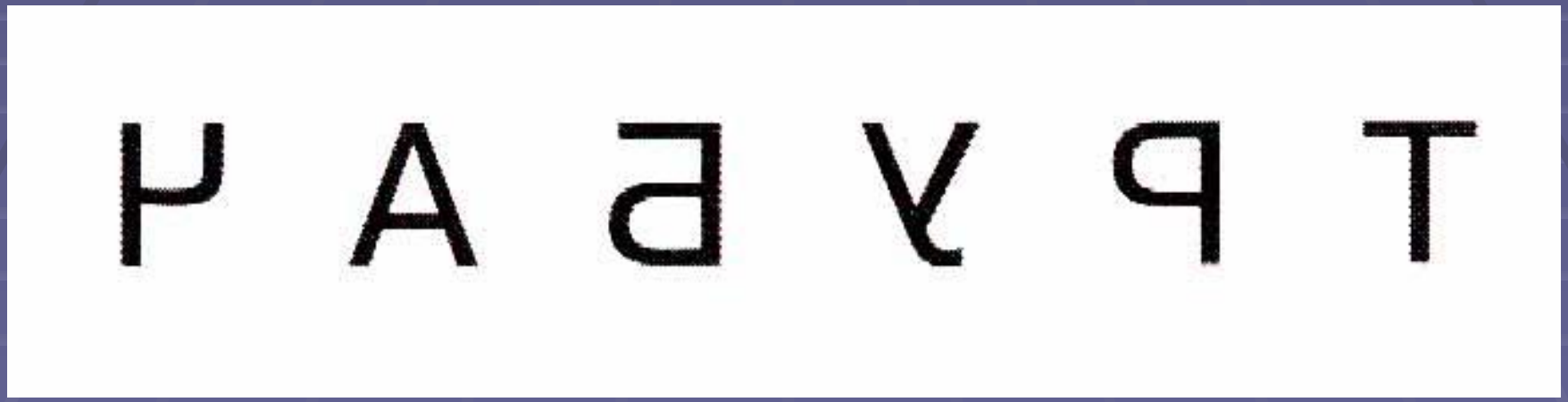

- Мальчик увидел в зеркале изображение слова, написанного на майке:

Какое это слово

Задание 6

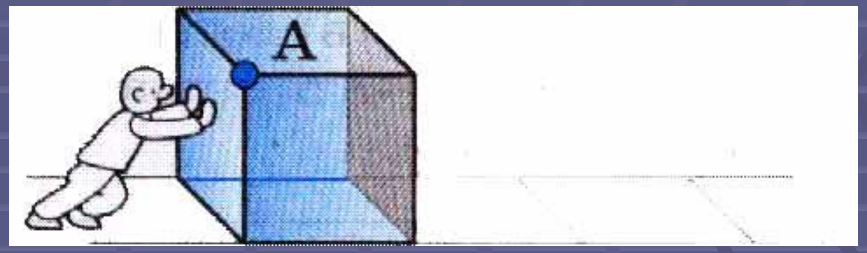

- Куб перевернули без проскальзывания так, что он встал на серую грань. Укажите новое положение точки А.

Задание 7

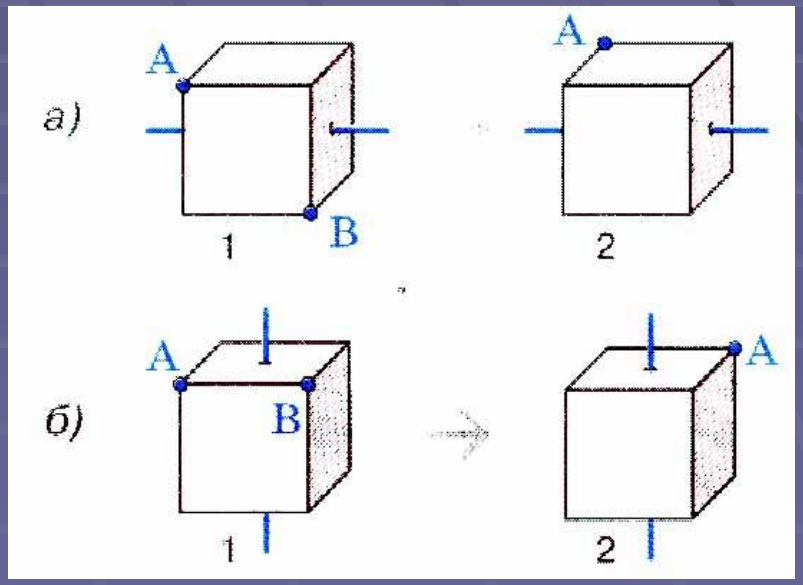

- Куб с выделенными вершинами А и В (рис. 1) насадили на ось, проходящую через середины противоположных граней, и повернули вокруг этой оси. Новое положение точки А отмечено на рисунке 2. Отметьте на нем новое положение точки В.

Задание 1

- На каждом рисунке нужно увидеть два различных изображения и несколько раз переключиться с одного изображения на другое.

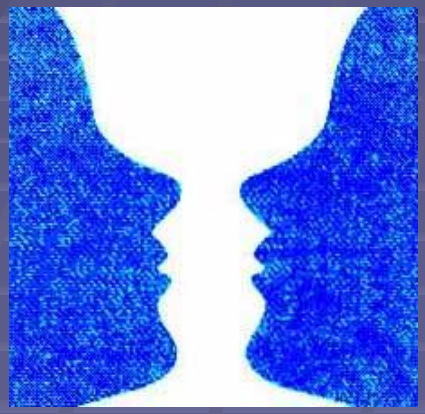

Два профиля -ваза

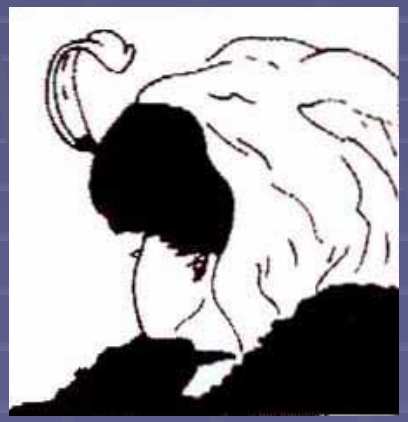

Дама - старуха

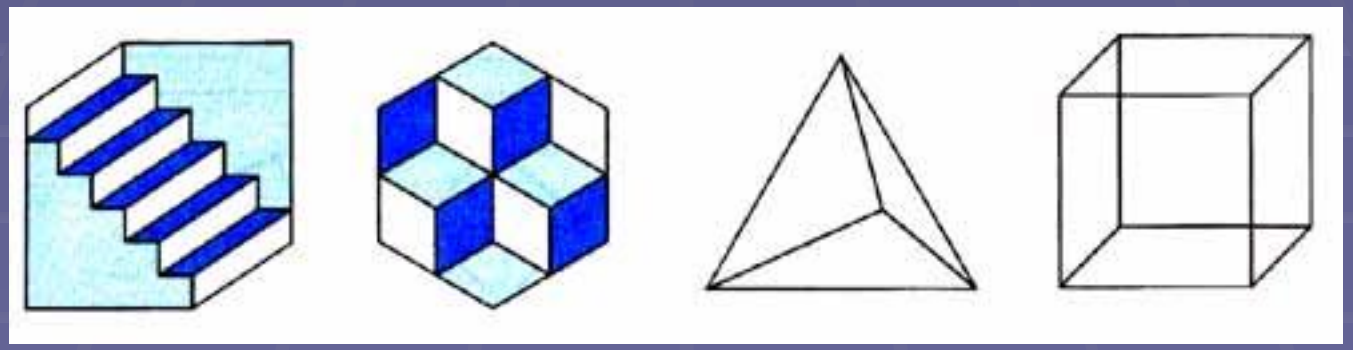

Лестница: ступеньки вверху – ступеньки внизу

Три куба: вид сверху – вид снизу

Каркас пирамиды: вид сверху – вид снизу

Каркас куба: вид спереди слева – вид снизу справа

Задание 2

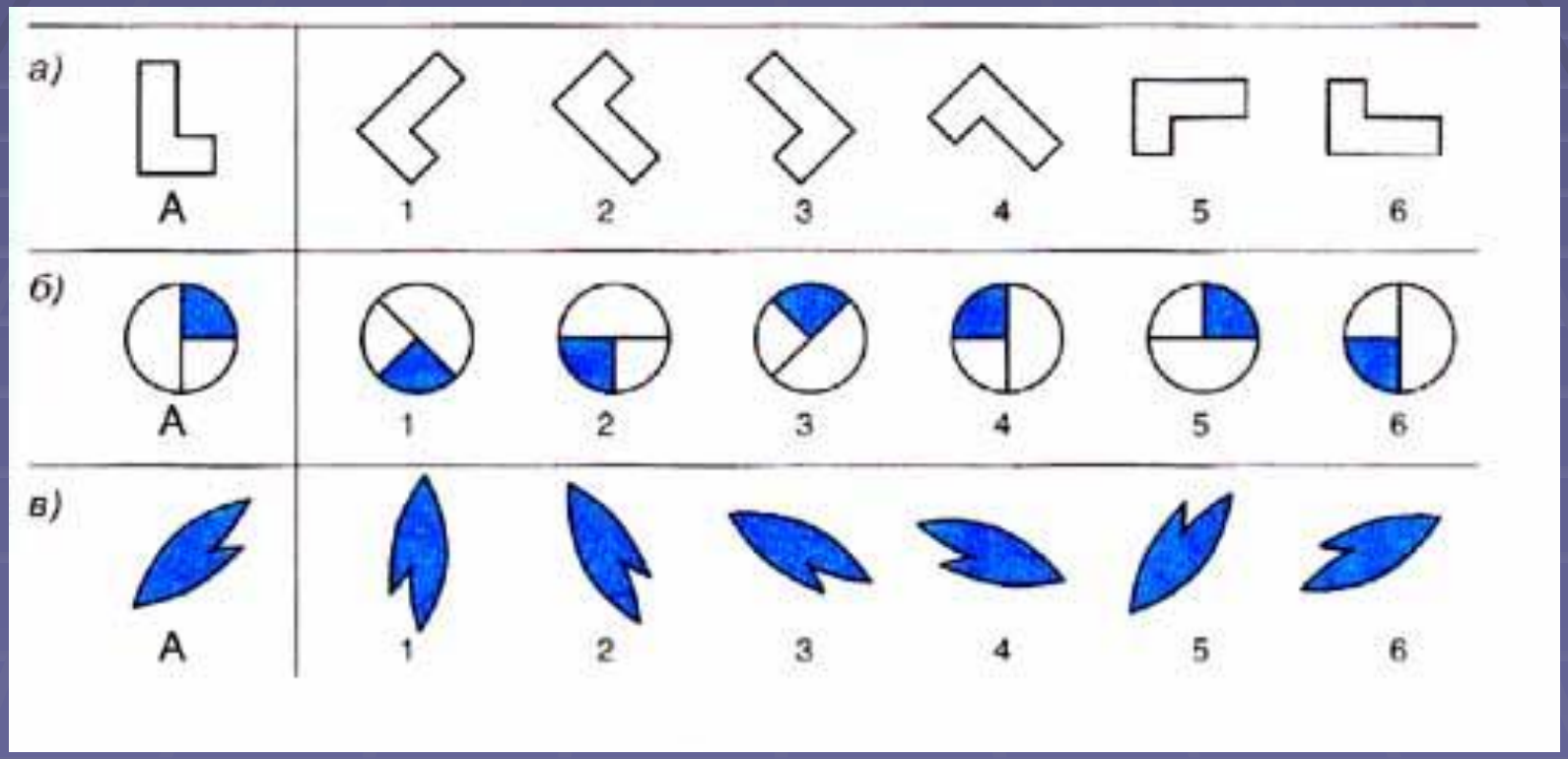

- Какие из данных фигур можно совместить с фигурой А, передвигая в плоскости листа?

Задание 3

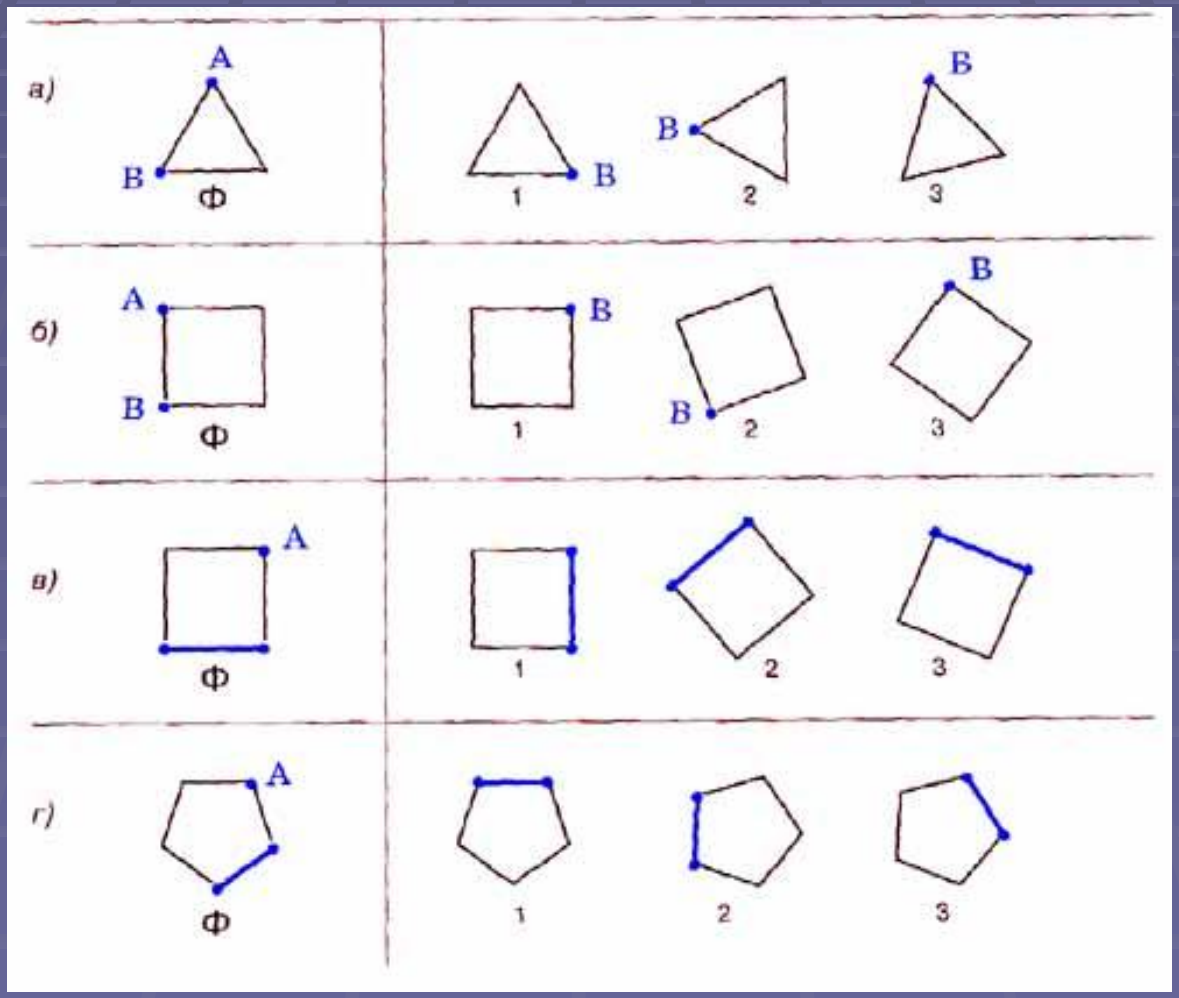

- Фигуру Ф повернули в плоскости листа. На рисунках 1-3 отметьте новое положение точки А.

Задание 4

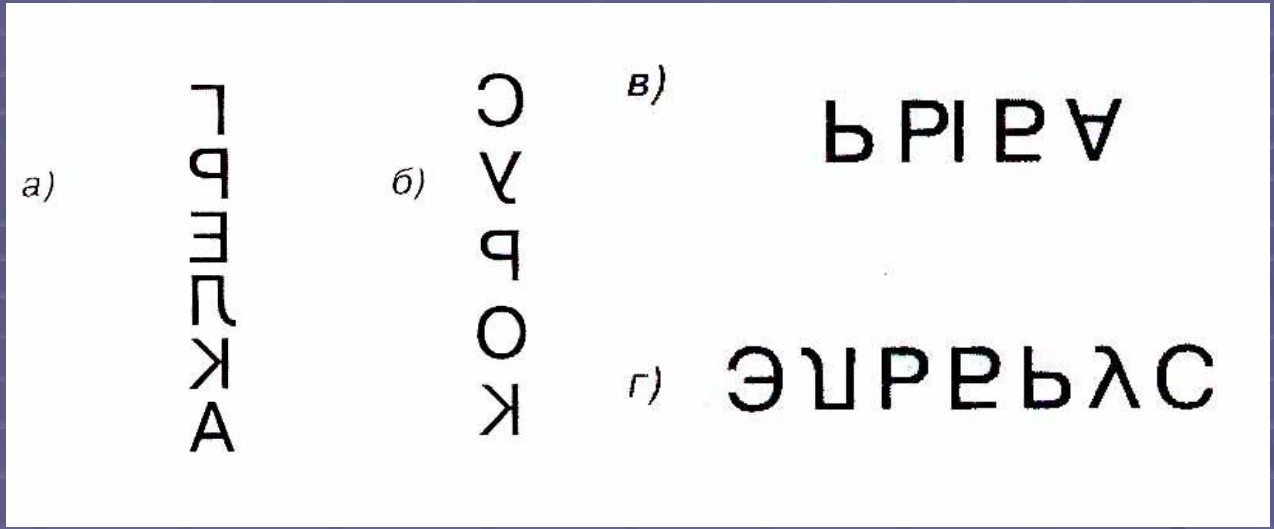

- Определите, зеркальным отражением какого слова является эта запись.

Задание 5

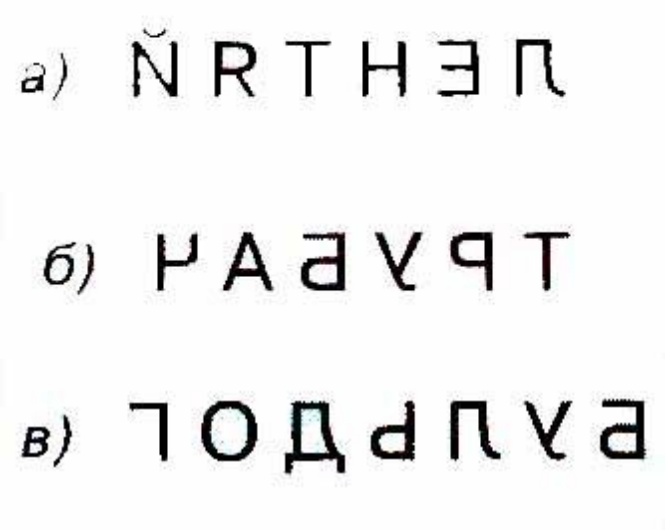

Мальчик увидел в зеркале изображение слова, написанного у него на майке. Какое это слово?

Задание 6

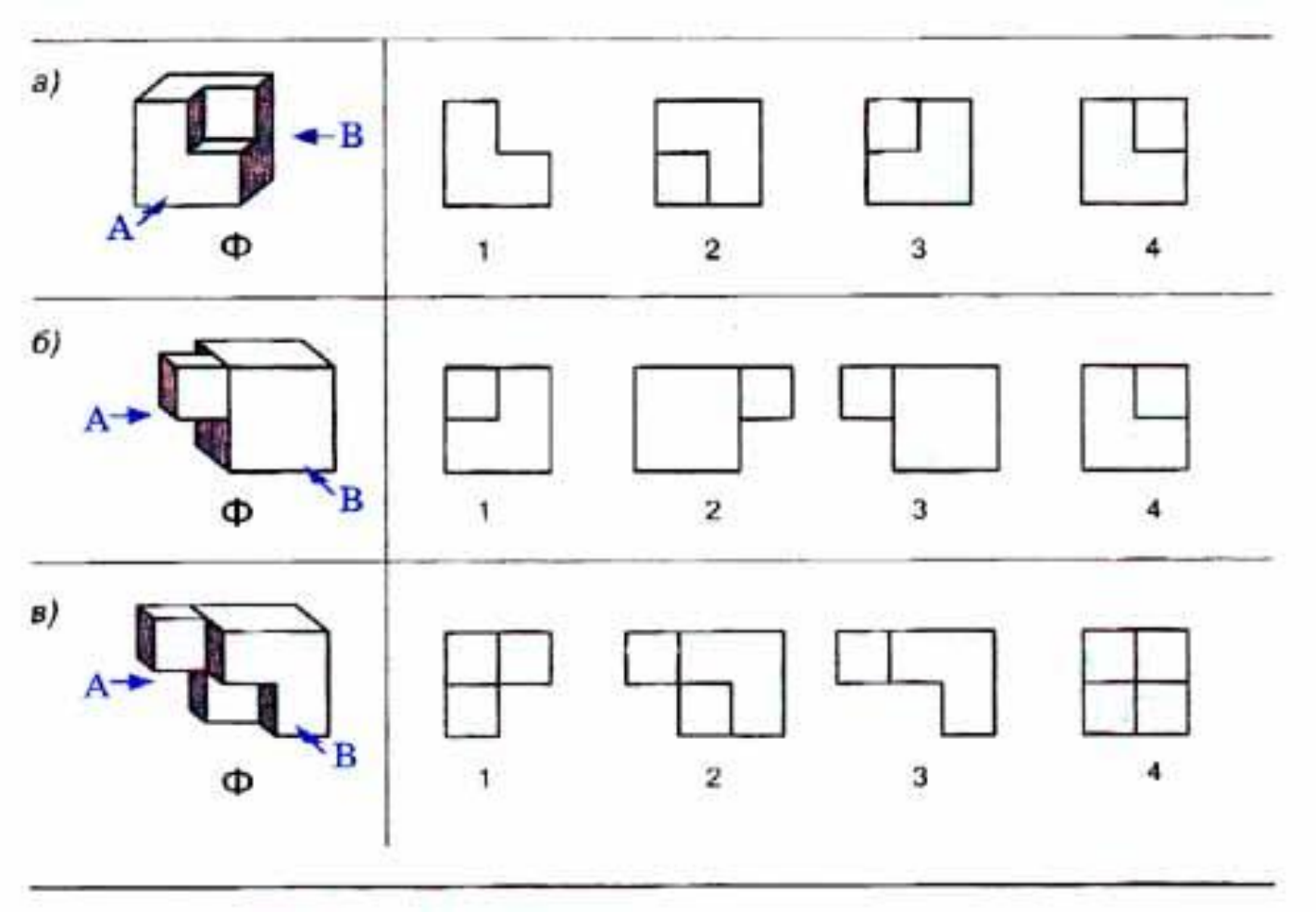

- На фигуру Ф посмотрели из положения А и В. На каком из рисунков изображен вид из положения А, а на каком – из положения В.

Задание 7

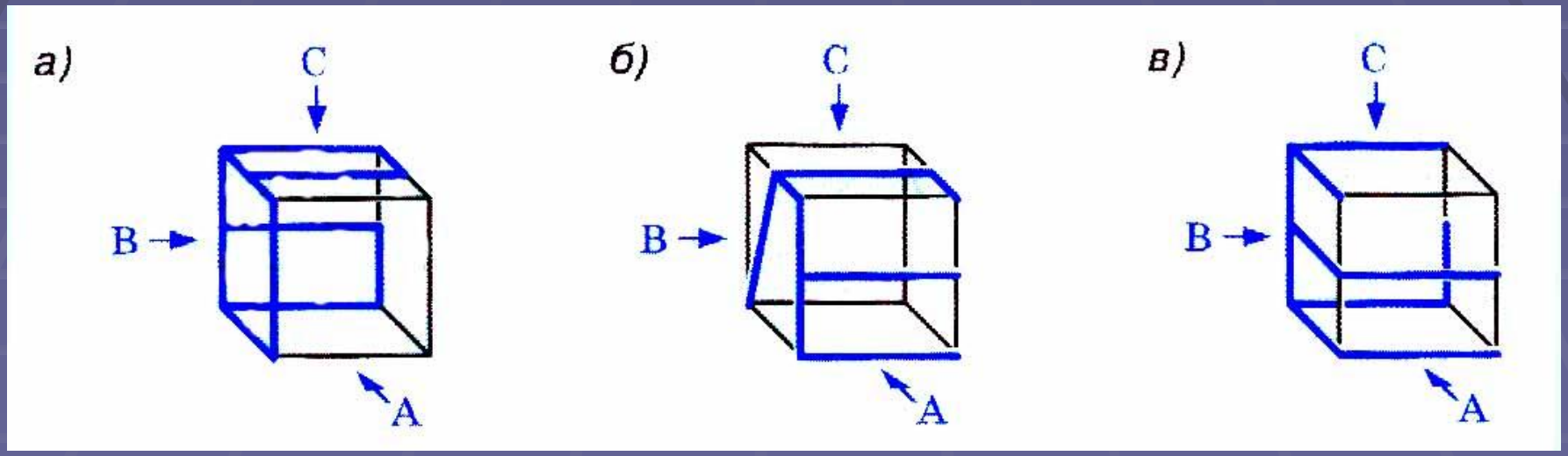

- Рассматривая каркас куба сначала спереди (вид А), затем слева (вид В) и, наконец, сверху (вид С), прочитайте слово, образованное голубыми линиями.

Задание 8

- а)

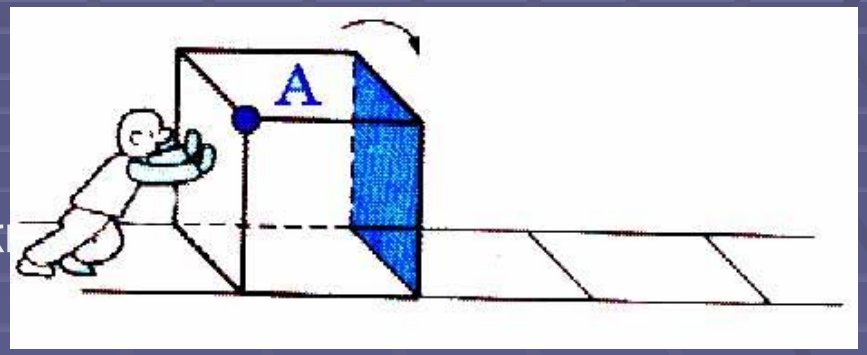

Куб перевернули без проскальзывания так, что он встал на окрашенную грань. Отметьте новое положение точки А.

- б)

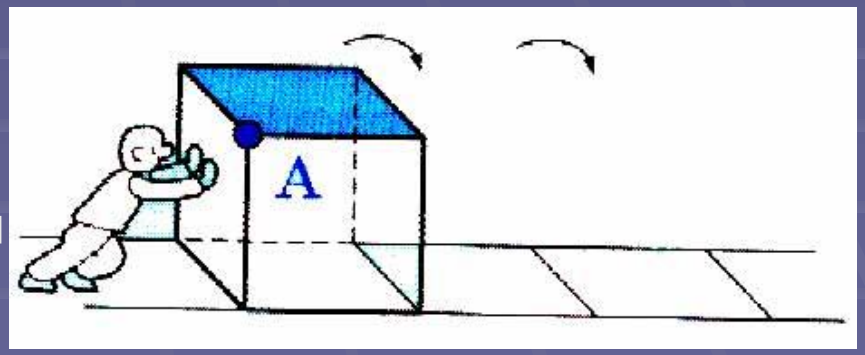

Куб перевернули без проскальзывания так, что он встал на окрашенную грань. Отметьте новое положение точки А.

Задание 9

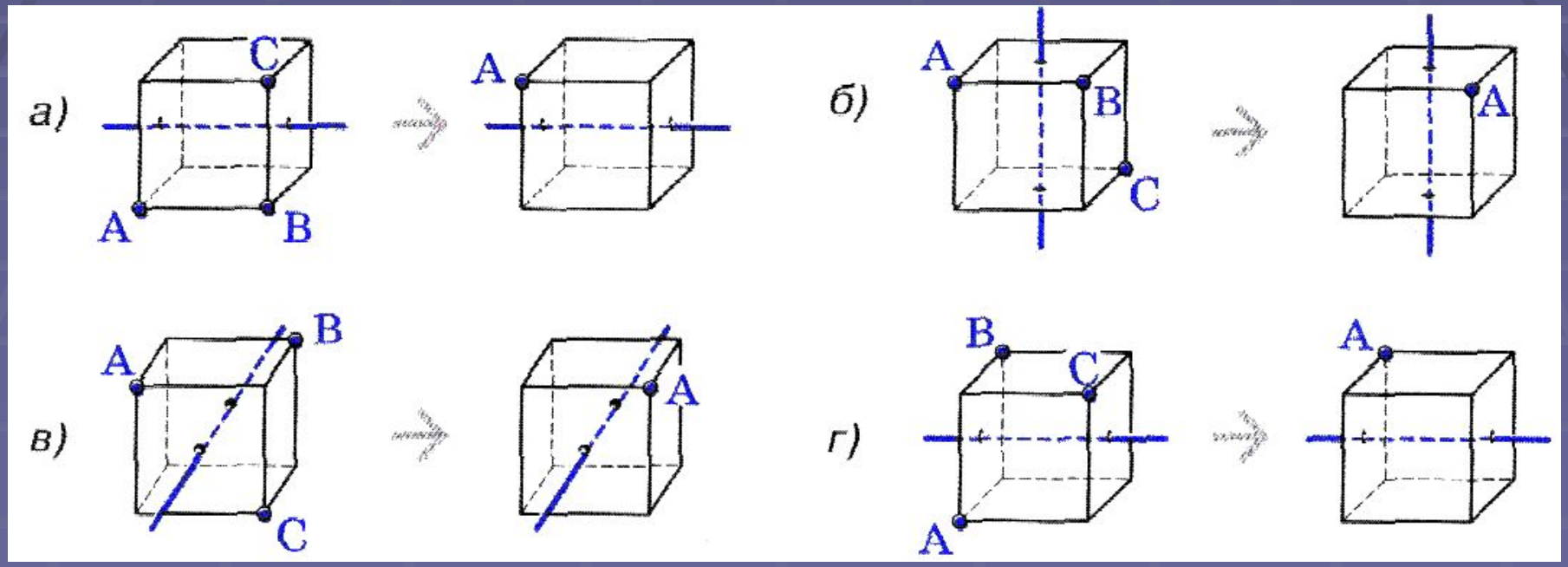

- Куб с выделенными вершинами А, В, и С насадили на ось, проходящую через середины противоположных граней, и повернули вокруг этой оси. Новое положение точки А отмечено на втором рисунке. Отметьте на нем новое положение точек В и С.

Задание 10

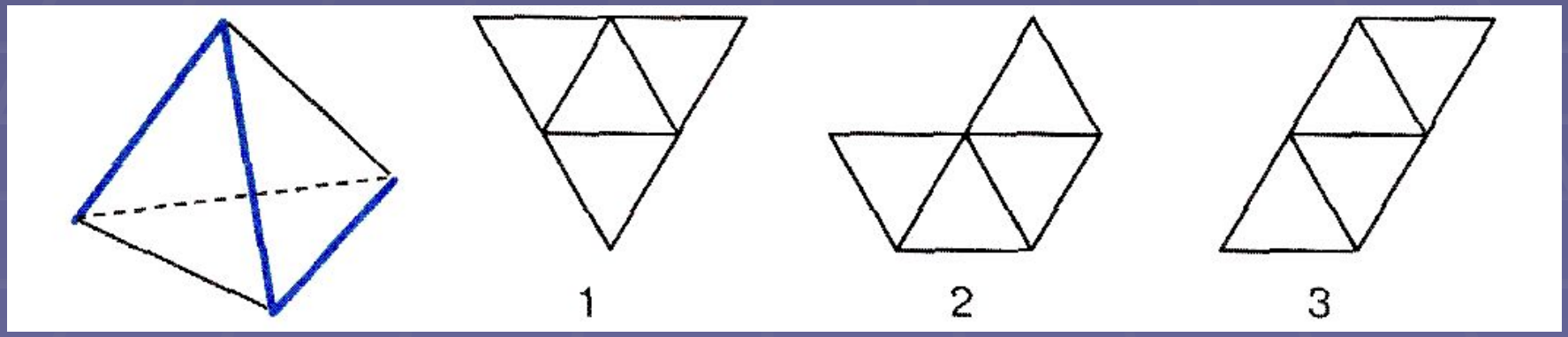

- Тетраэдр разрезали по ребрам, выделенным голубыми линиями, и развернули. Найдите получившуюся развертку.

Задание 11

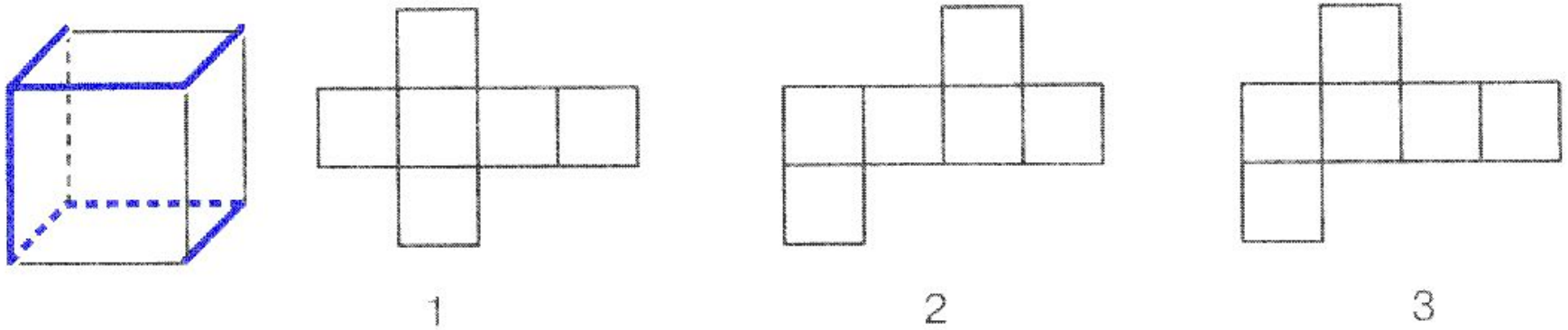

- Куб разрезали по ребрам, выделенным голубыми линиями, и развернули. Найдите получившуюся развертку.

Задание 12

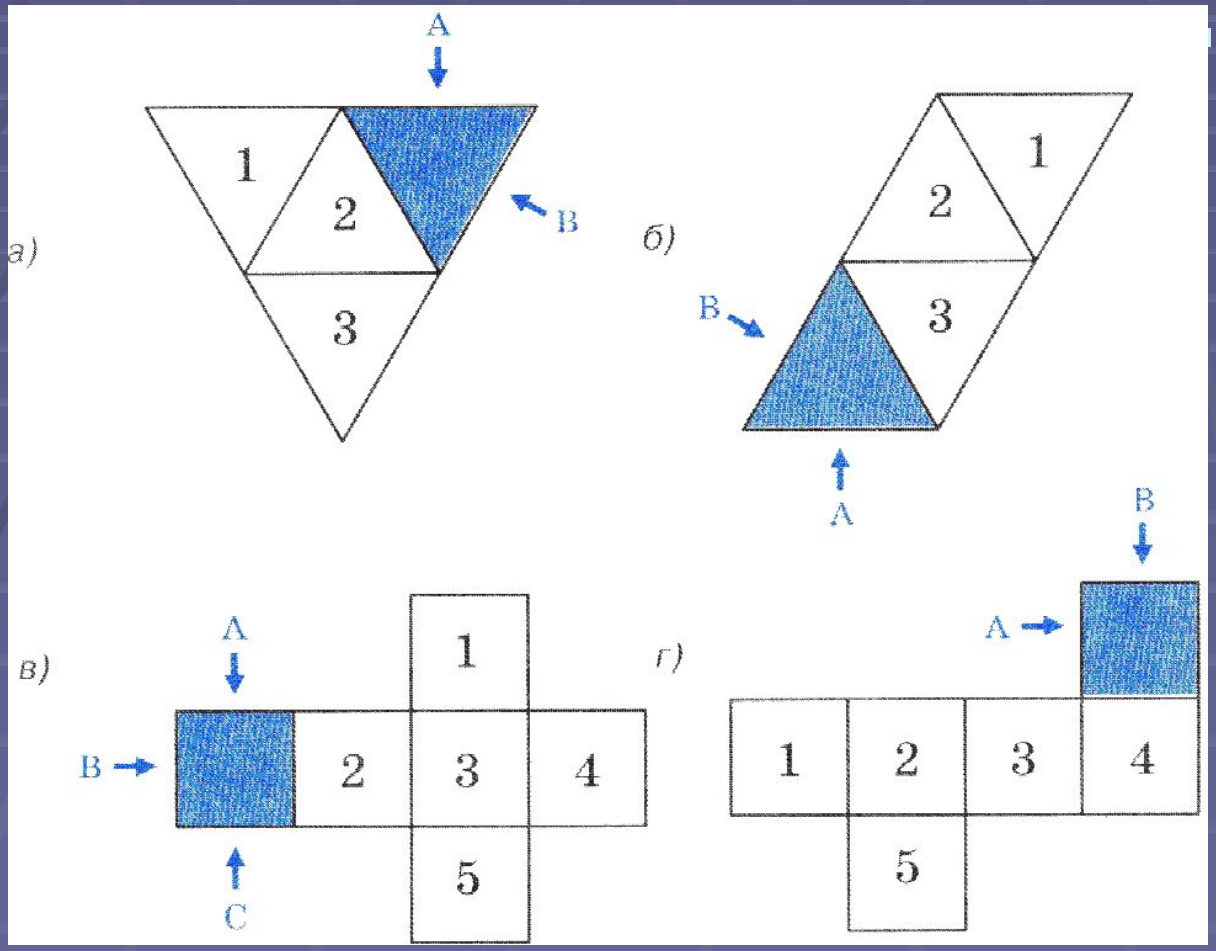

Развертка приклеена к столу окрашенной гранью. Мысленно сверните ее. Представьте, что вы смотрите на многогранник со стороны, указанной одной из стрелок. Какую грань вы видите?