Савченко Е.М., учитель математики,
МОУ гимназия №1, г. Полярные Зори, Мурманской обл.

Симметрия относительно прямой

Л.С. Атанасян "Геометрия 7-9"

Симметрия относительно прямой

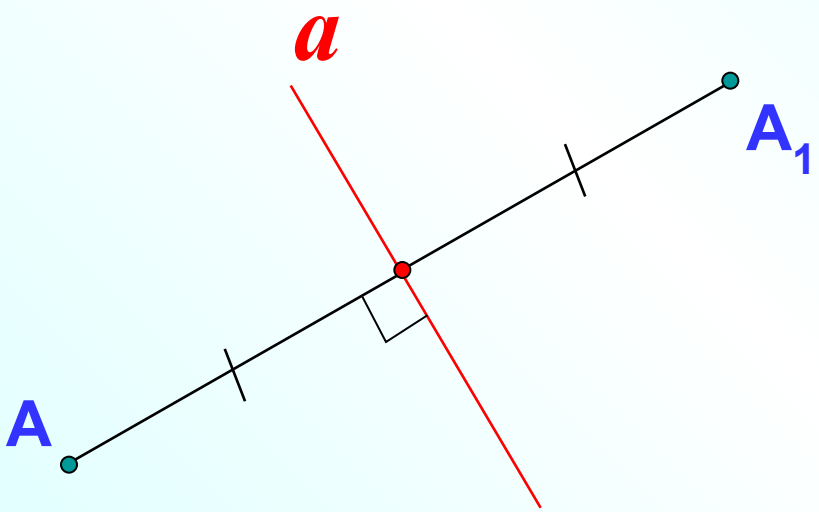

Точки А и A_1 называются симметричными относительно прямой *a* (ось симметрии), если прямая *a* проходит через середину отрезка AA_1 и перпендикулярна к этому отрезку. Каждая точка прямой *a* считается симметричной самой себе.

Симметрия относительно прямой называется осевой симметрией

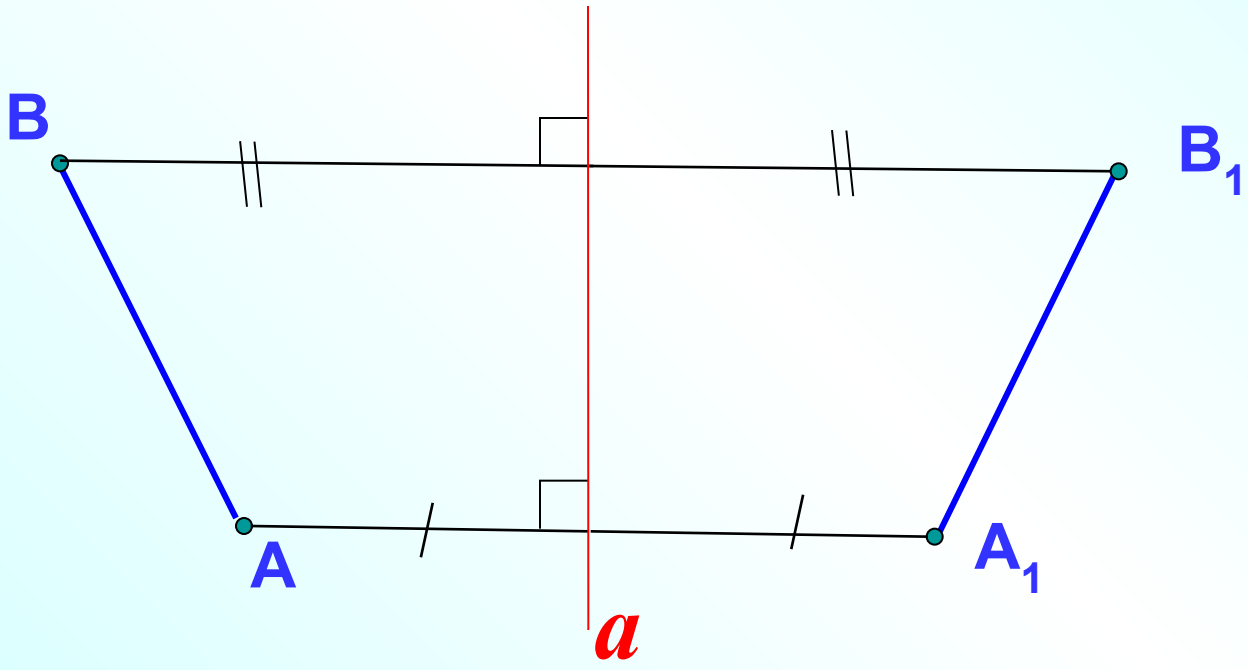

Построить отрезок A_1B_1 симметричный отрезку AB относительно прямой a

Прямая a – ось симметрии

$$A \to A_1, \quad B \to B_1, \quad AB \to A_1B_1$$

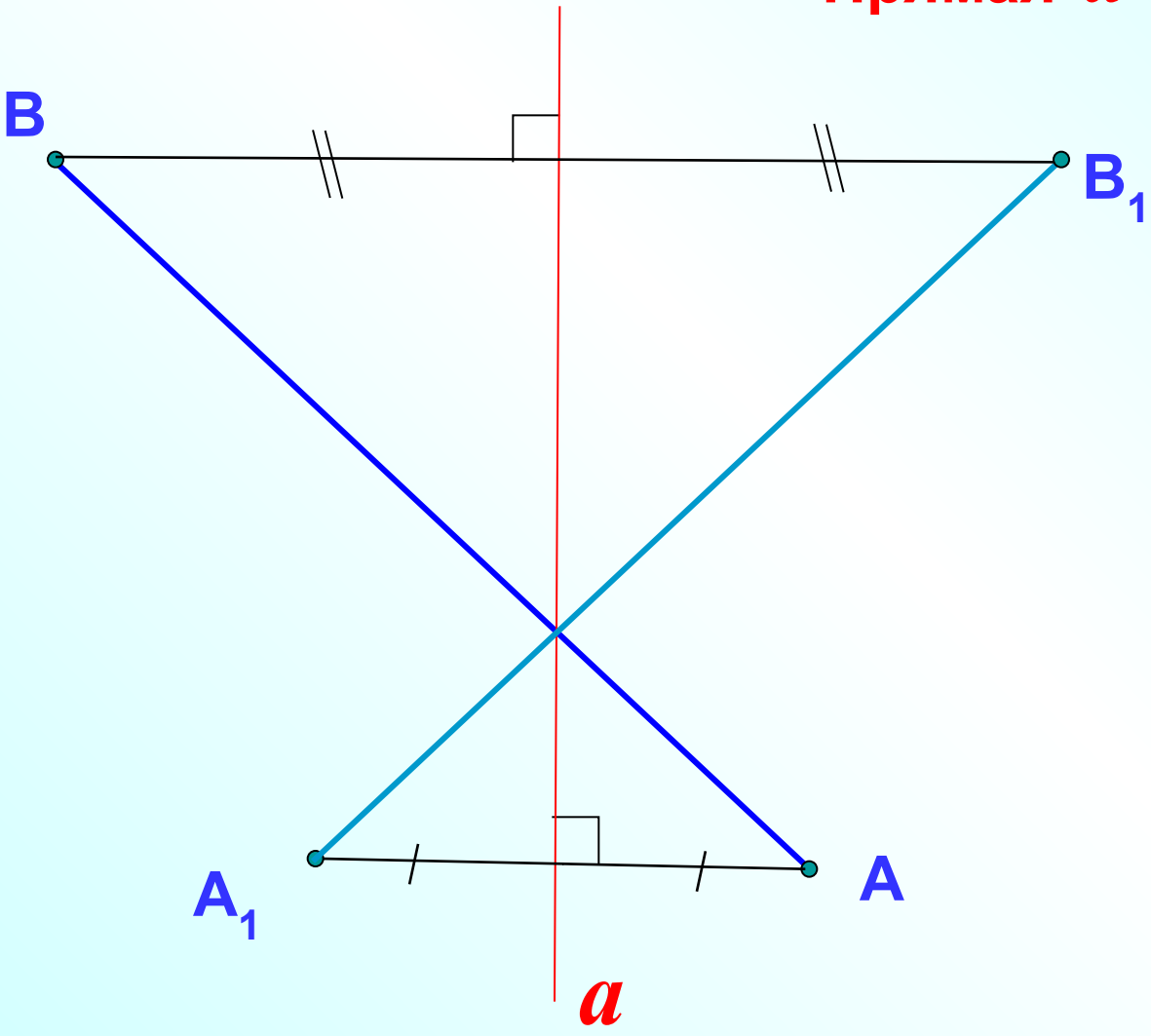

Построить отрезок A_1B_1 симметричный отрезку AB относительно прямой a

Прямая a – ось симметрии

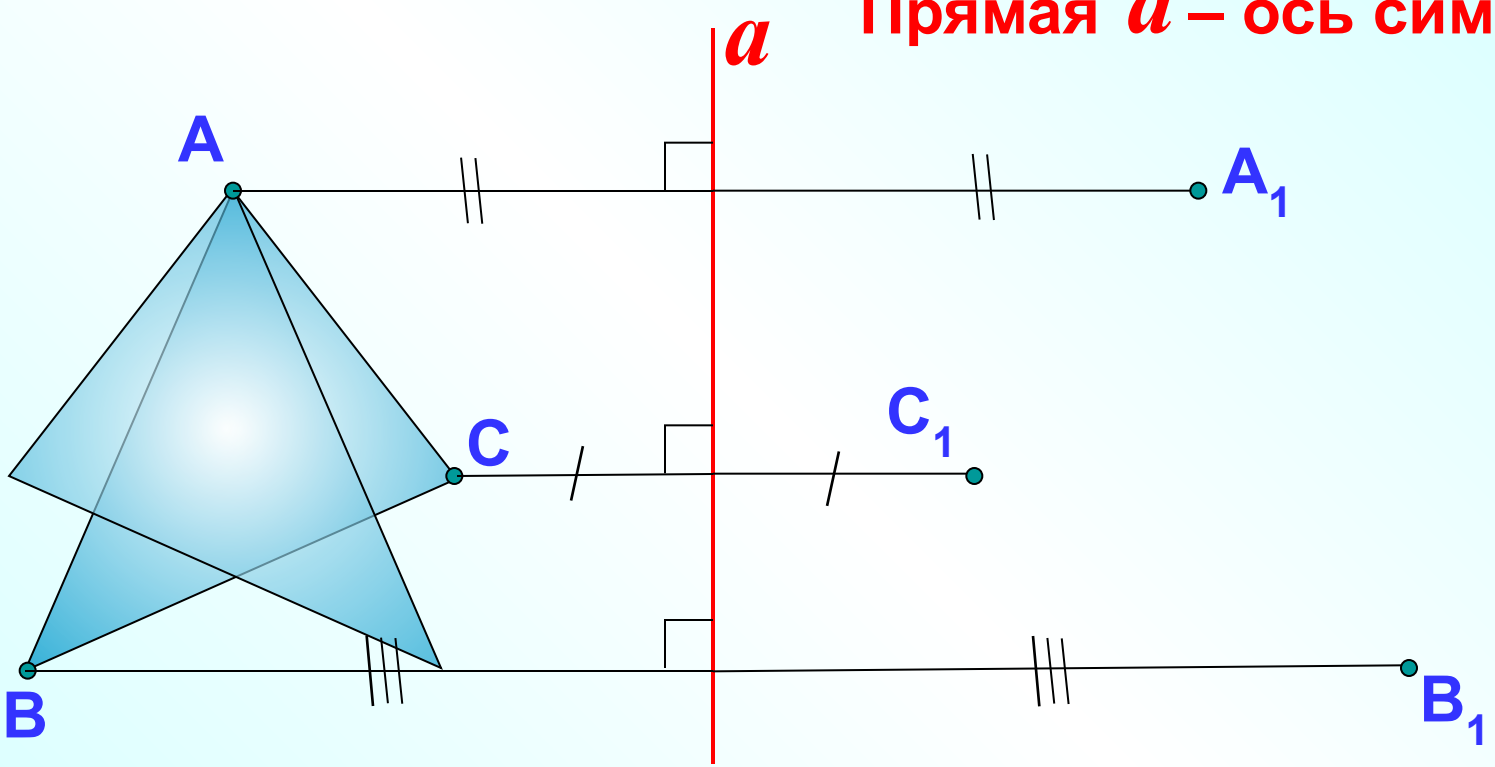

Построить треугольник $A_1B_1C_1$ симметричный треугольнику ABC относительно прямой a

Прямая a – ось симметрии

$$A \to A_1, \quad B \to B_1, \quad C \to C_1$$

$$\Delta ABC \to \Delta A_1B_1C_1$$

Построить треугольник $A_1B_1C_1$ симметричный треугольнику ABC относительно прямой a

Прямая a – ось симметрии

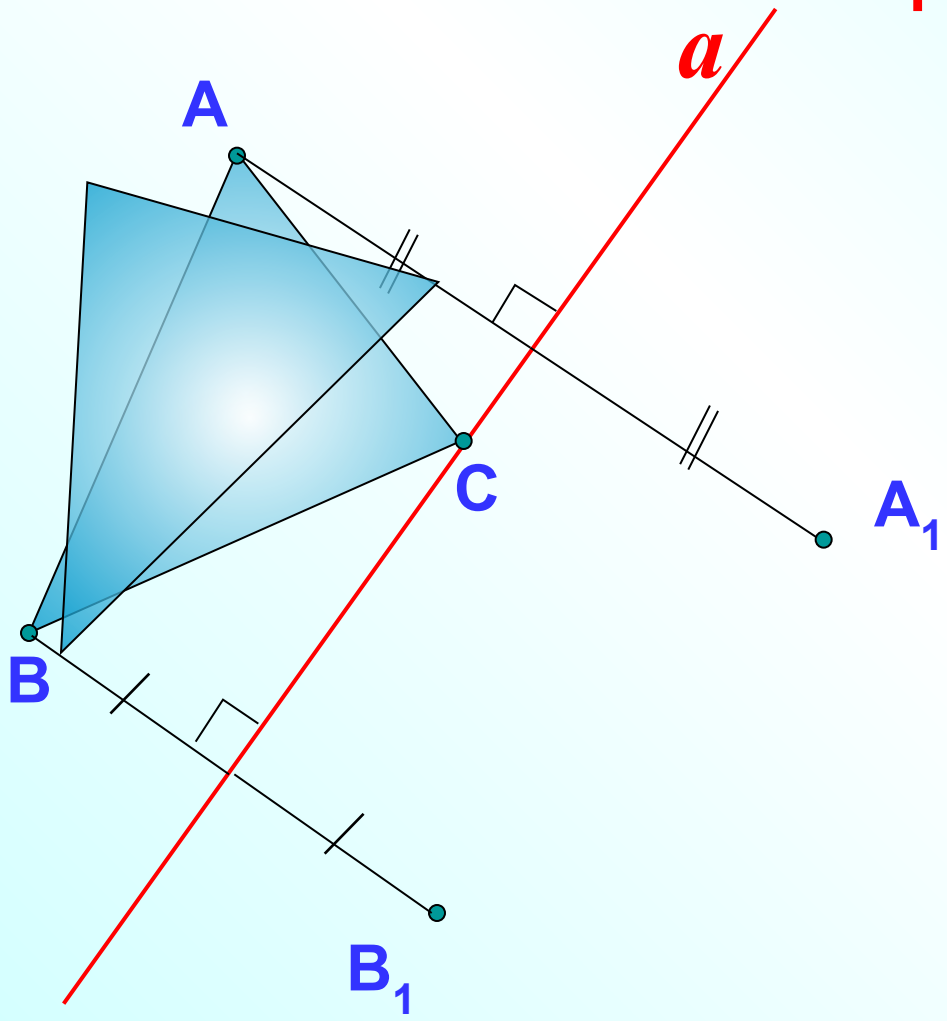

Построить треугольник $A_1B_1C_1$ симметричный треугольнику ABC относительно прямой a

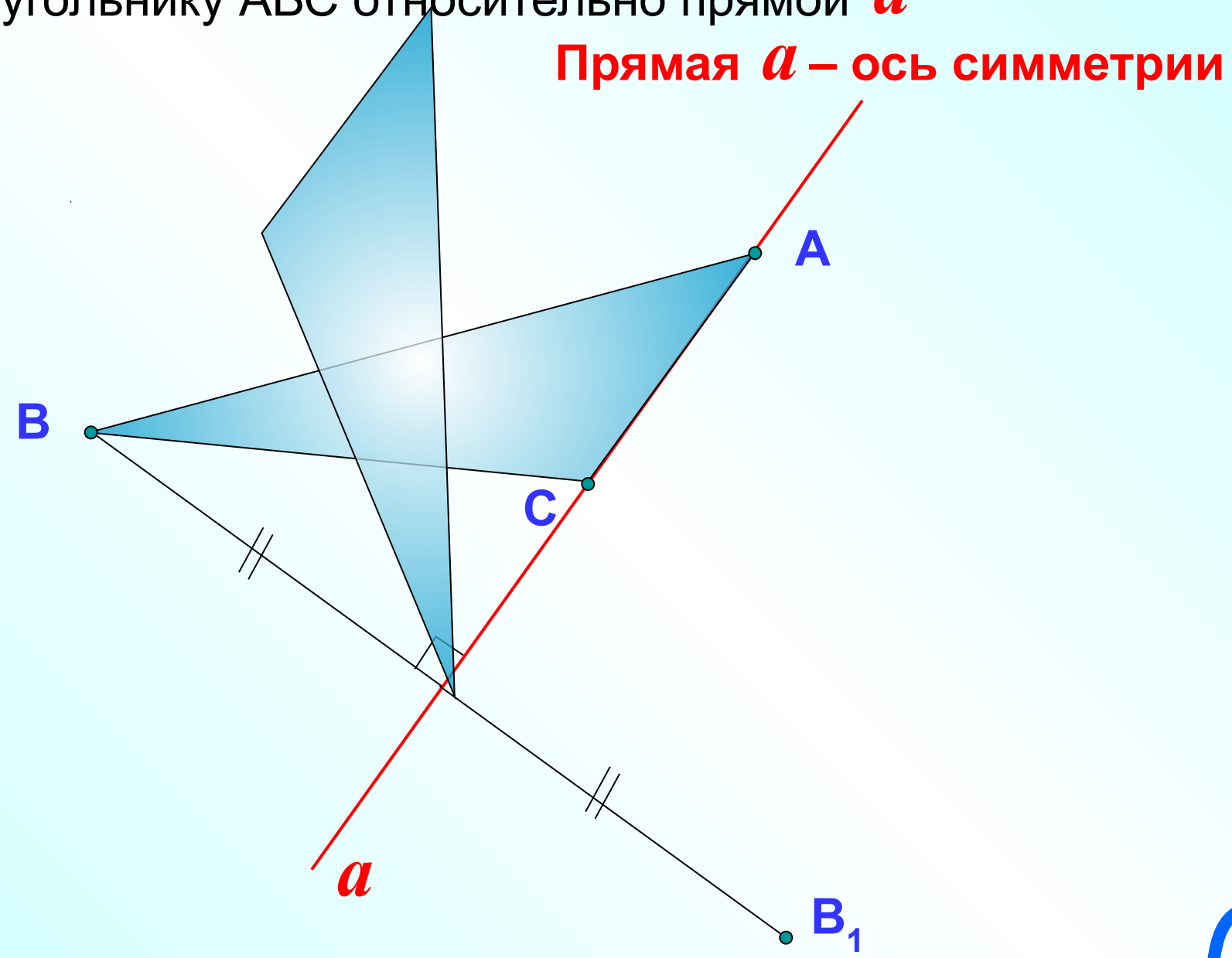

Прямая a – ось симметрии

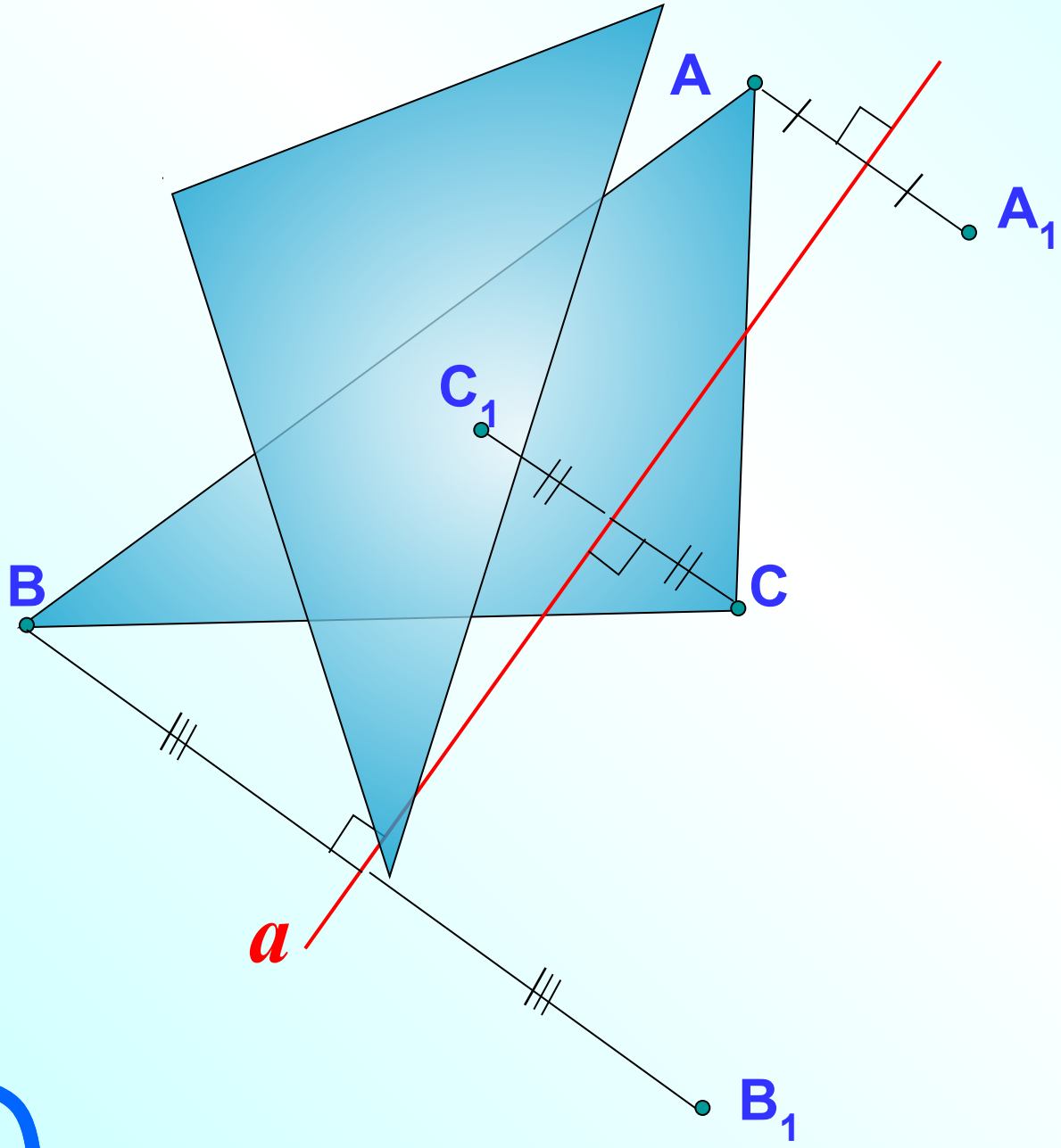

Прямая *m* – ось симметрии

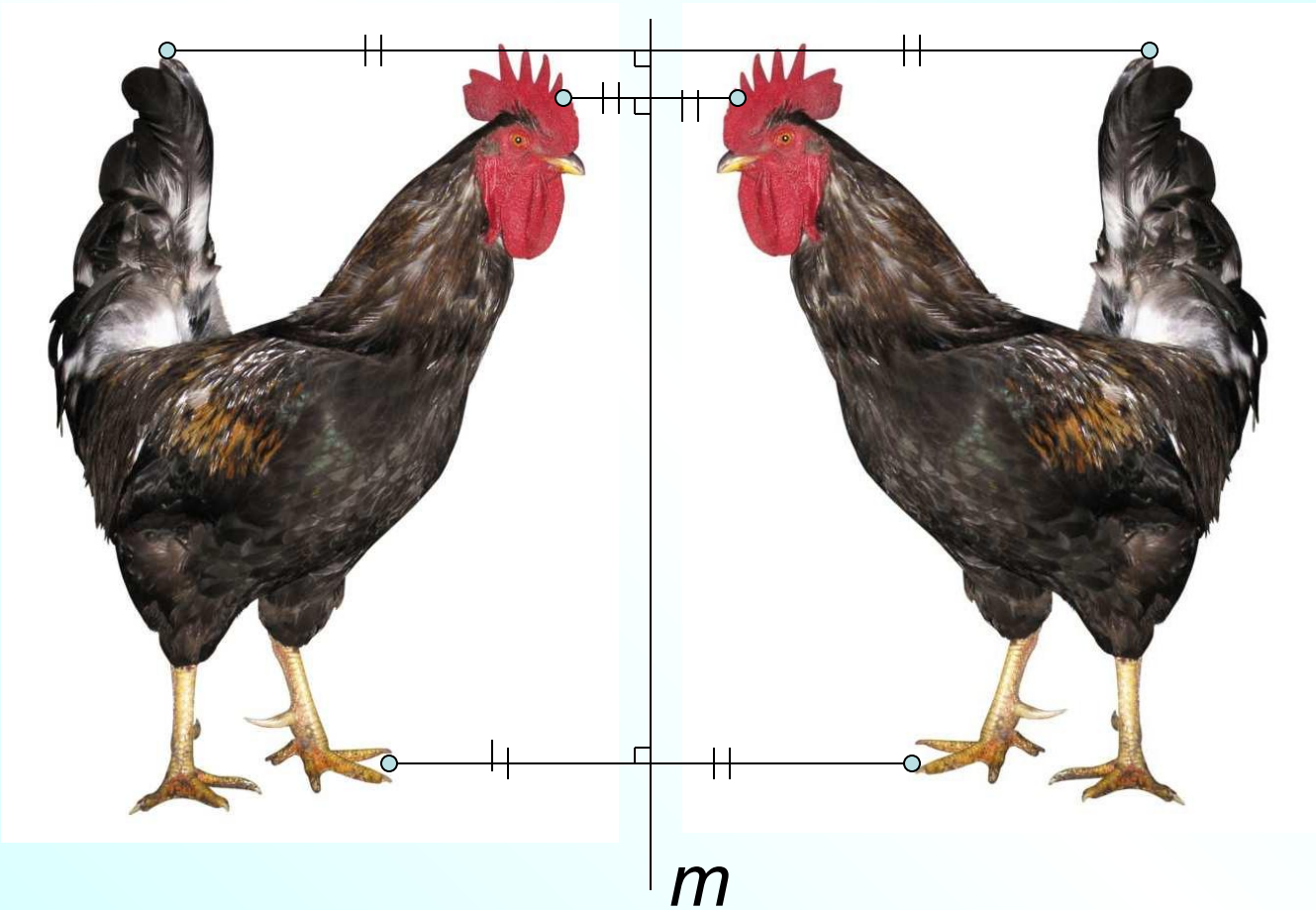

Булавин Павел, 9В класс.

Прямая а – ось симметрии

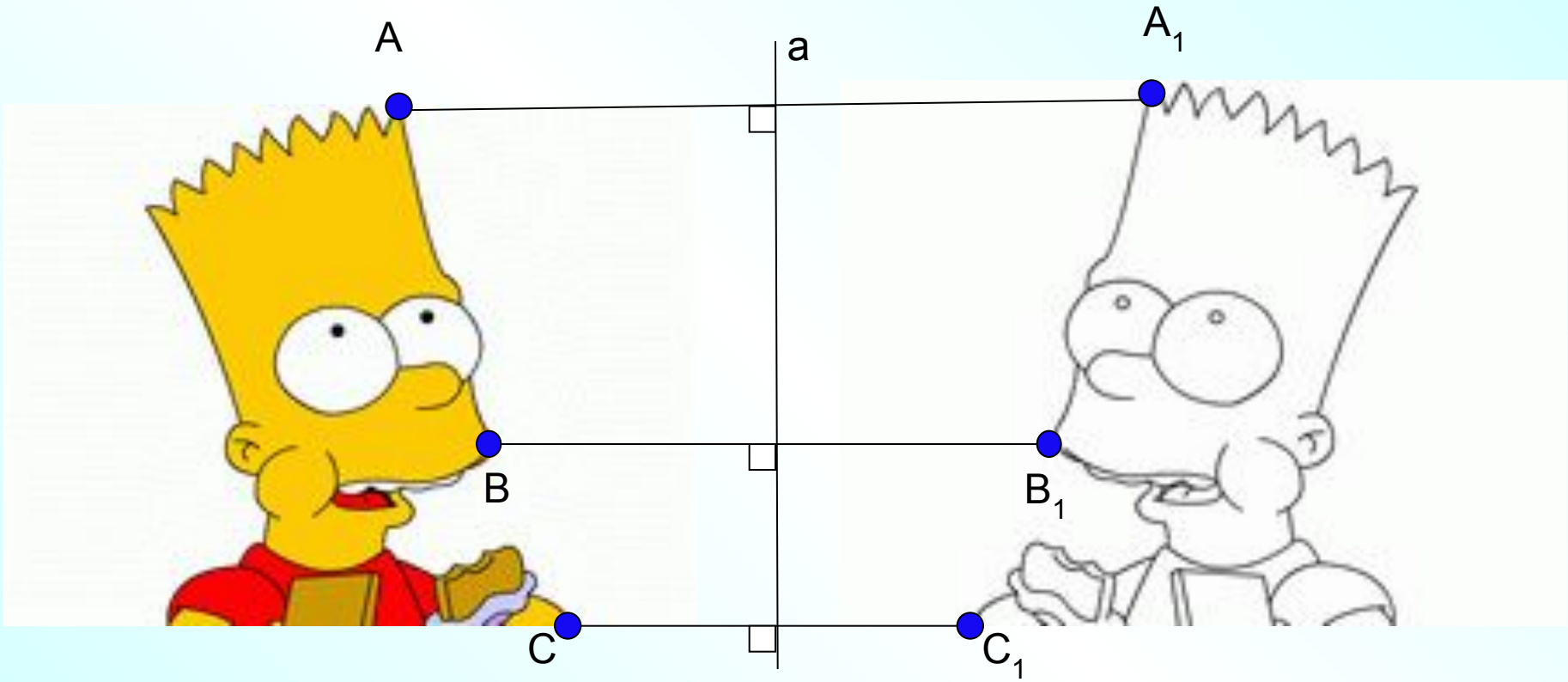

Савченко Миша, 9В класс.

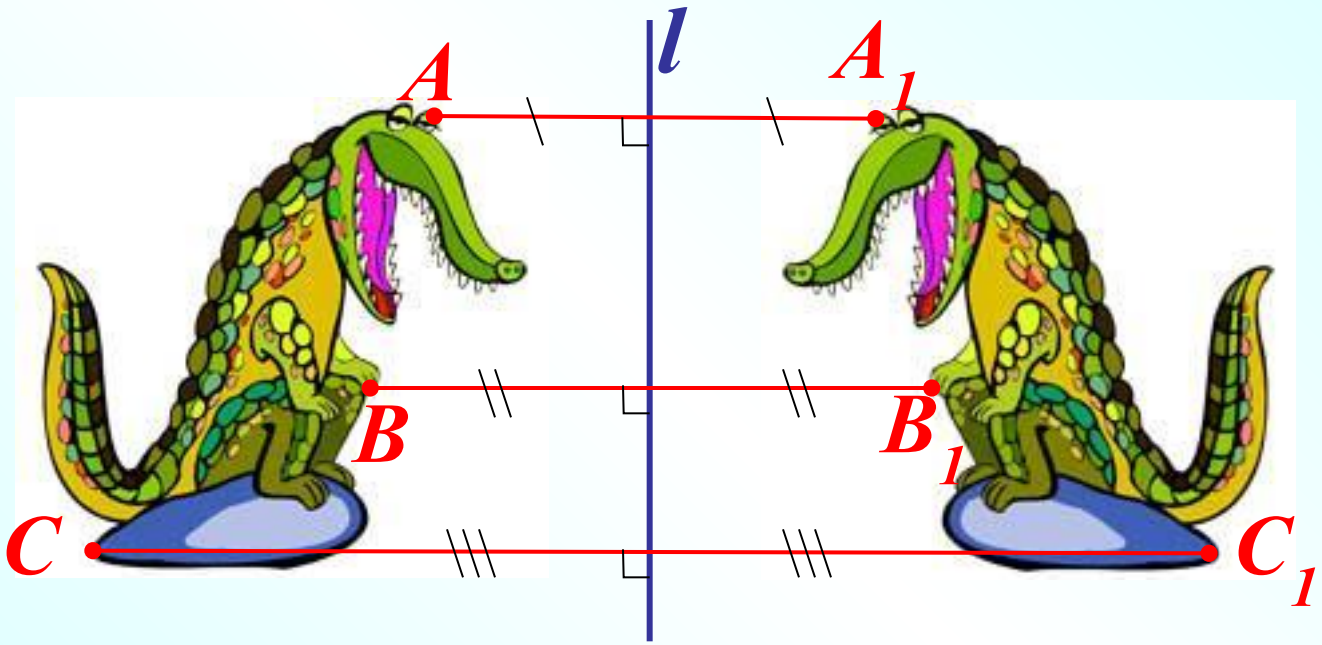
l
A
A1
B
B1
C
C1

Если фигура имеет ось симметрии, то говорят, что она обладает осевой симметрией. Фигура может иметь одну или несколько осей симметрии.

Фигура называется симметричной относительно оси *a*, если для каждой точки фигуры симметричная ей точка относительно прямой *a* также принадлежит этой фигуре.

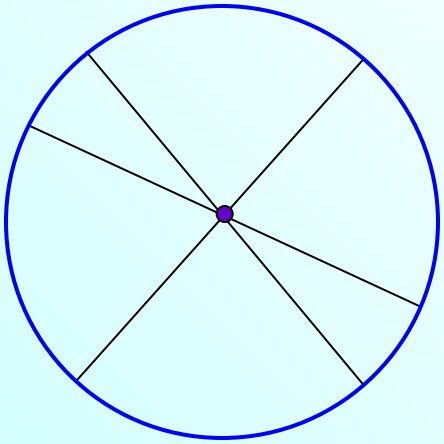

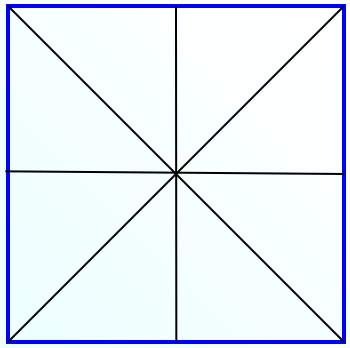

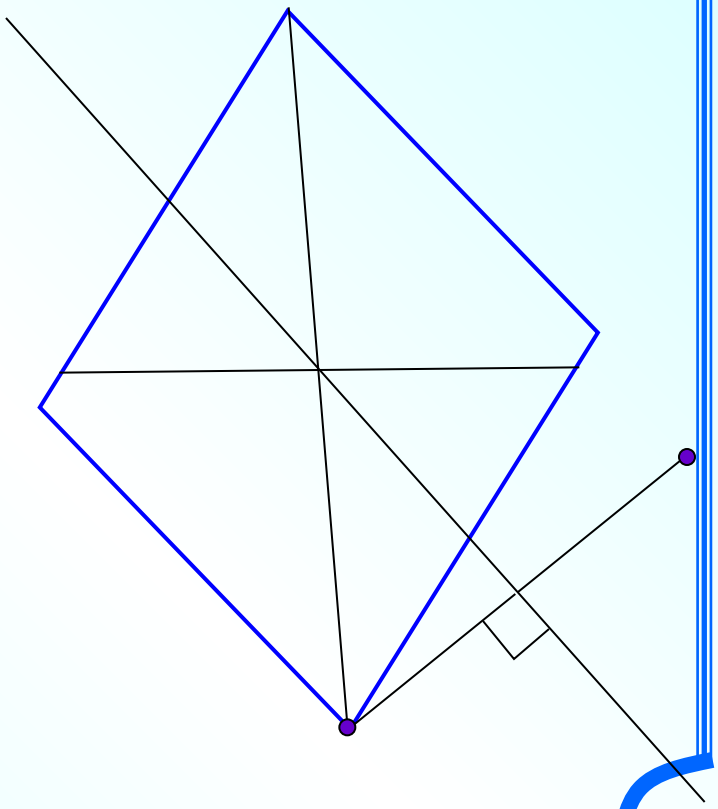

Равнобедренный треугольник

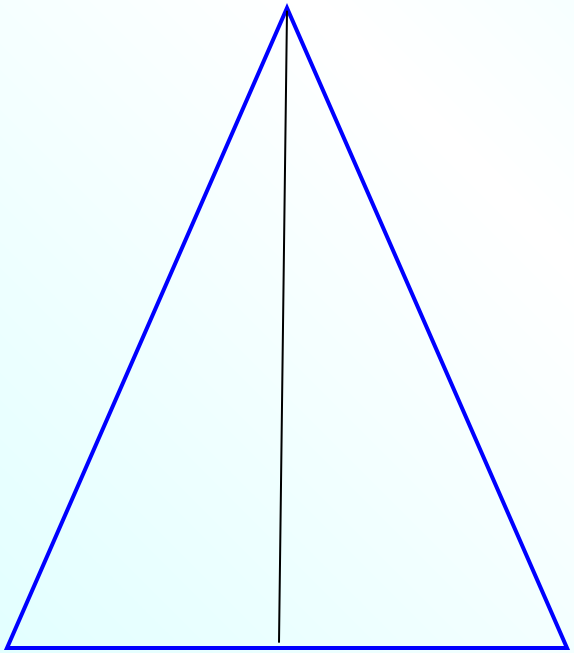

Правильный треугольник

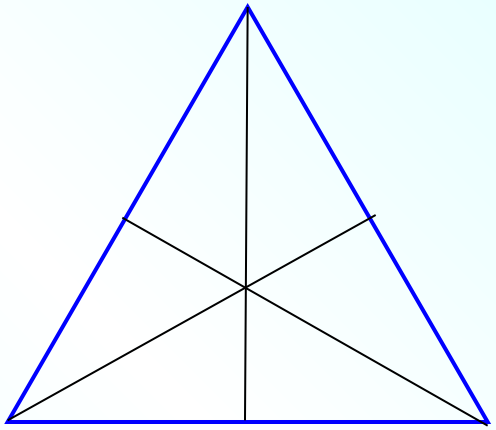

Отрезок

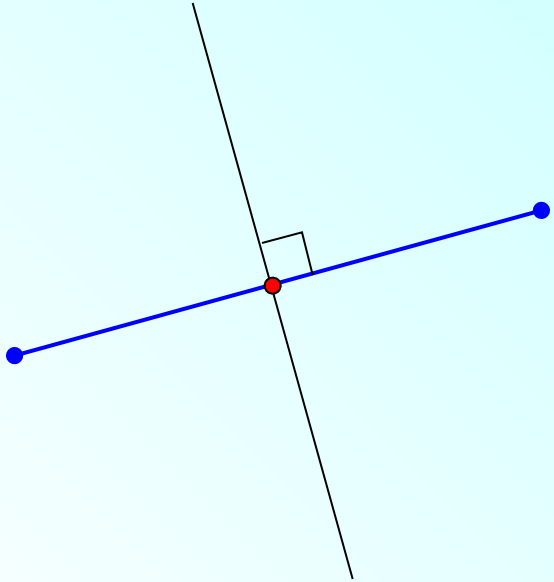

Сколько осей симметрии имеет каждая фигура?

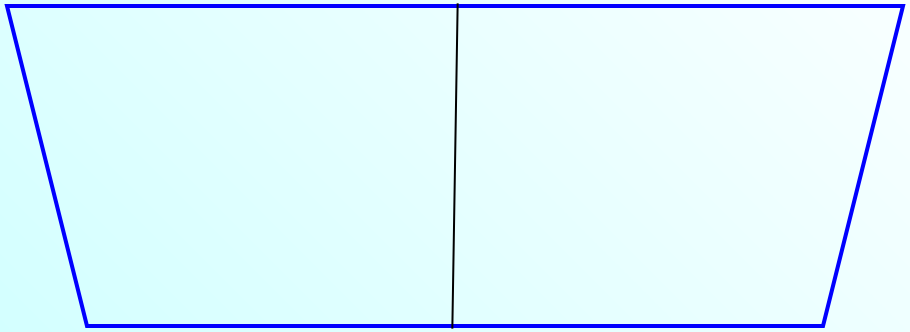

Равнобедренная трапеция

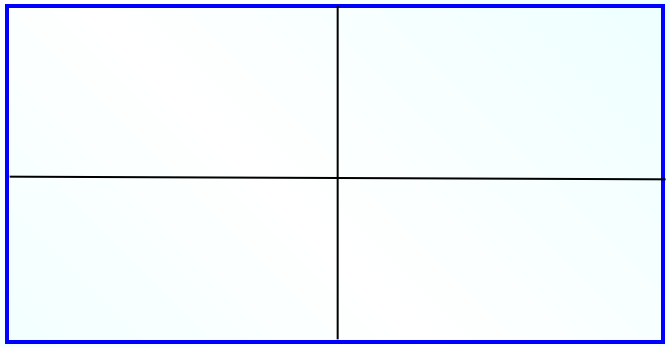

Прямоугольник

Луч

Правильный шестиугольник

Угол

прямая

Сколько осей симметрии имеет каждая фигура?

Параллелограмм

Какие буквы имеют ось симметрии?

А Б Ф Г О Э

Ю Ж Н П Ш

Какие буквы имеют ось симметрии?

R Y S V X C

D W U M B

Симметрия в природе

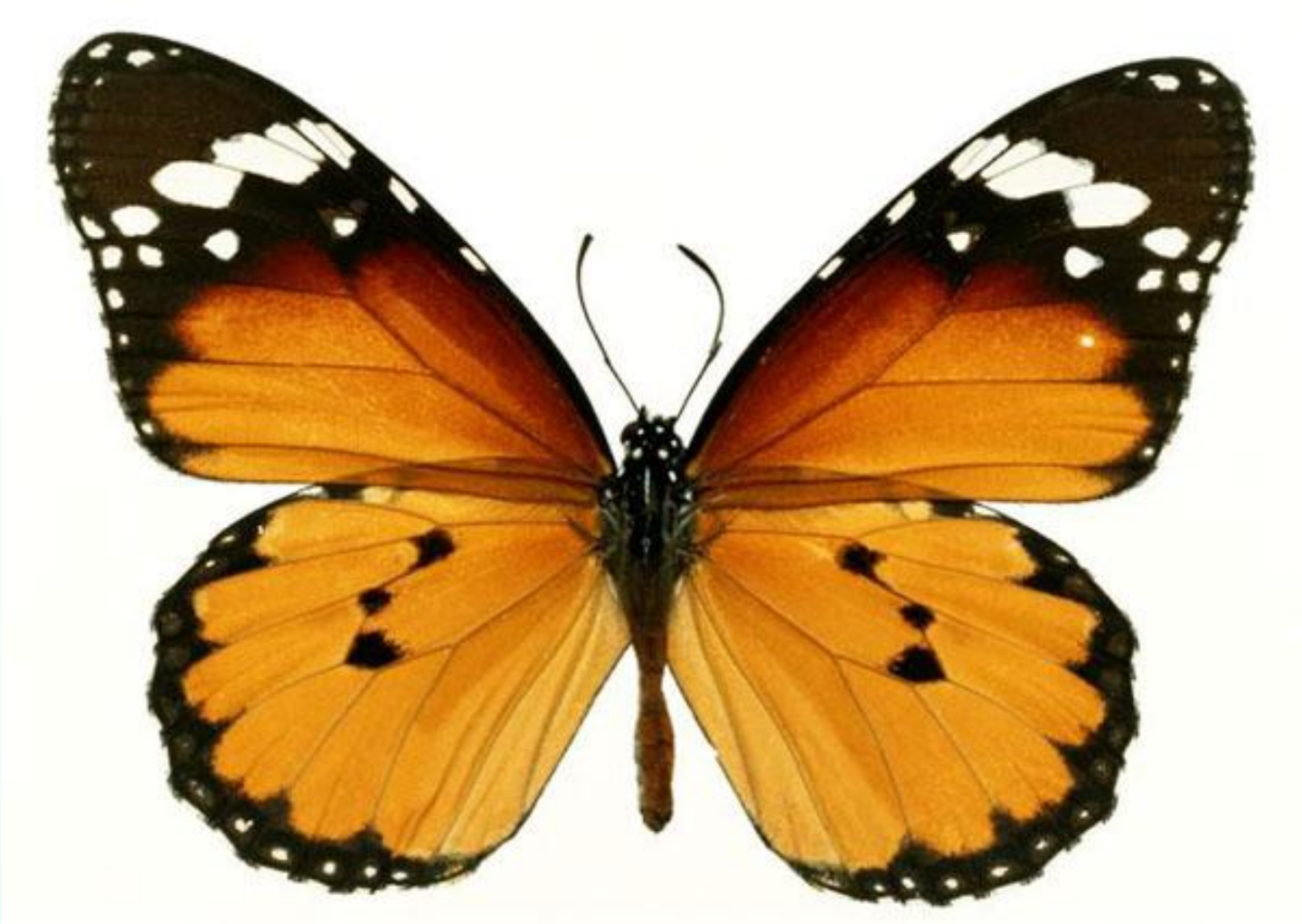

http://2krota.ru/2009/06/27/babochki-chast-2.html
http://2krota.ru/uploads/posts/2009-06/1245402488_822717426.jpg

Симметрия в природе

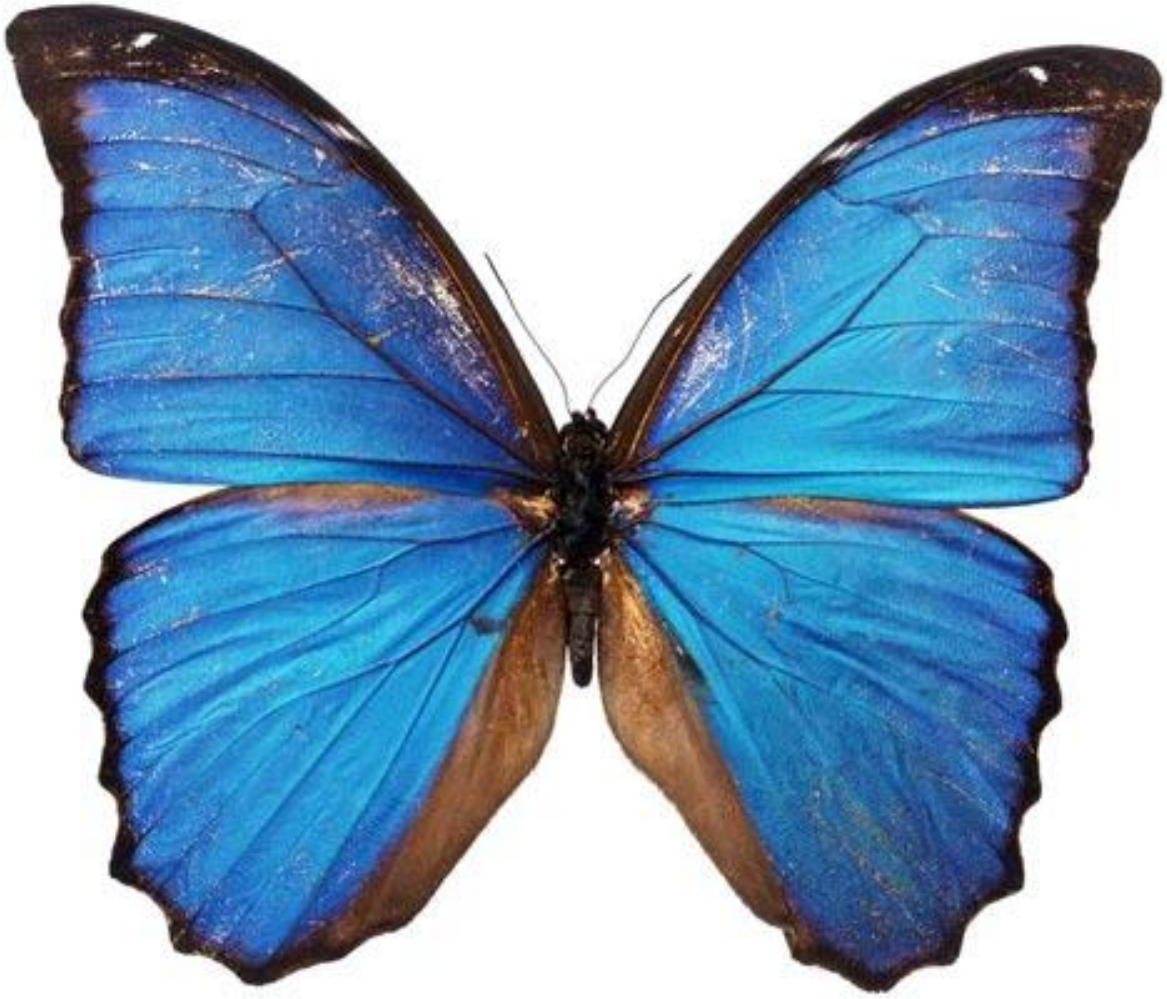

http://pda.privet.ru/post/69351242
http://s56.radikal.ru/i152/0910/10/4879b89c5180.jpg

Симметрия в природе

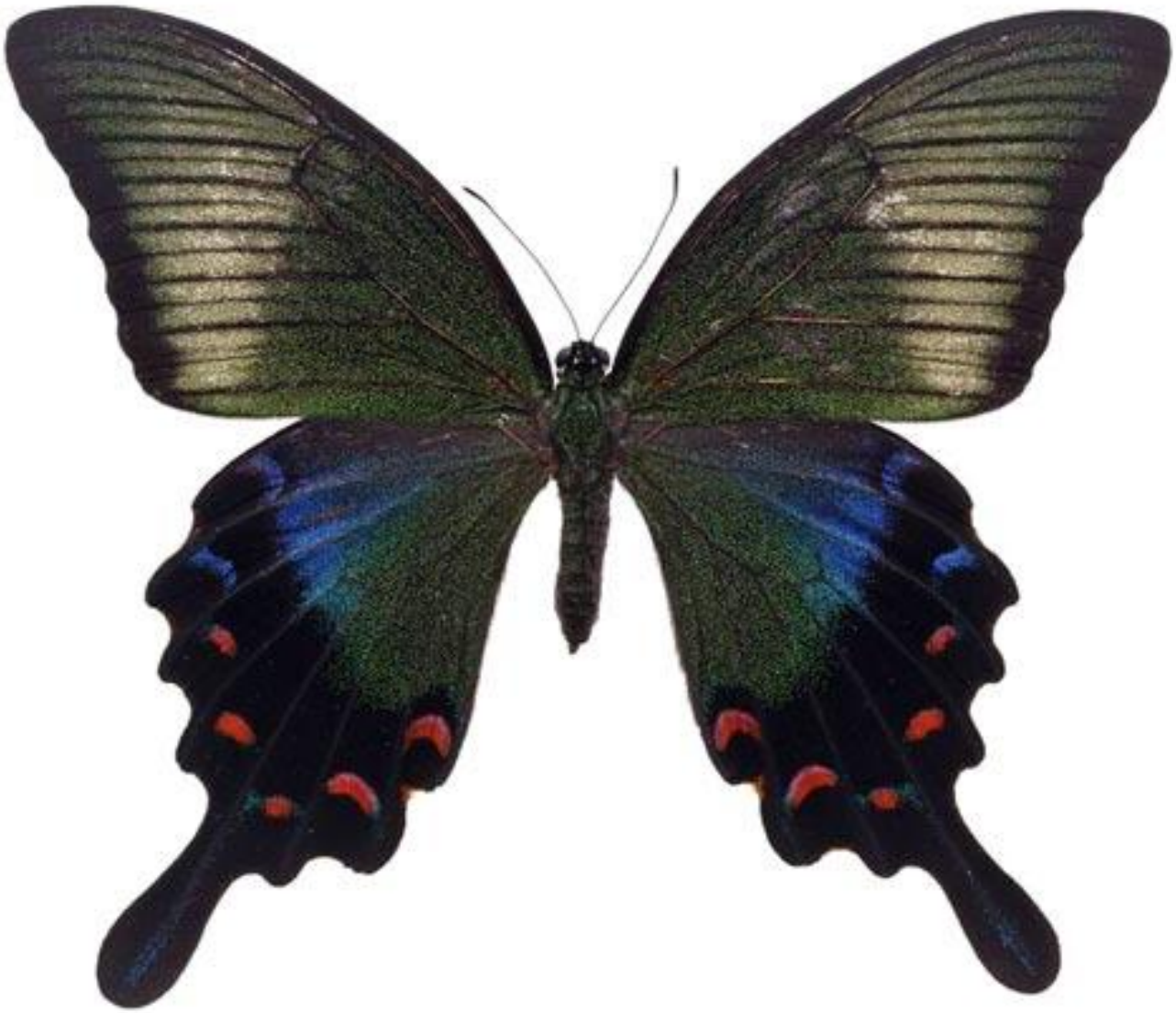

http://www.potolok-spb.ru/art/images/butterfly/butterfly14.jpg

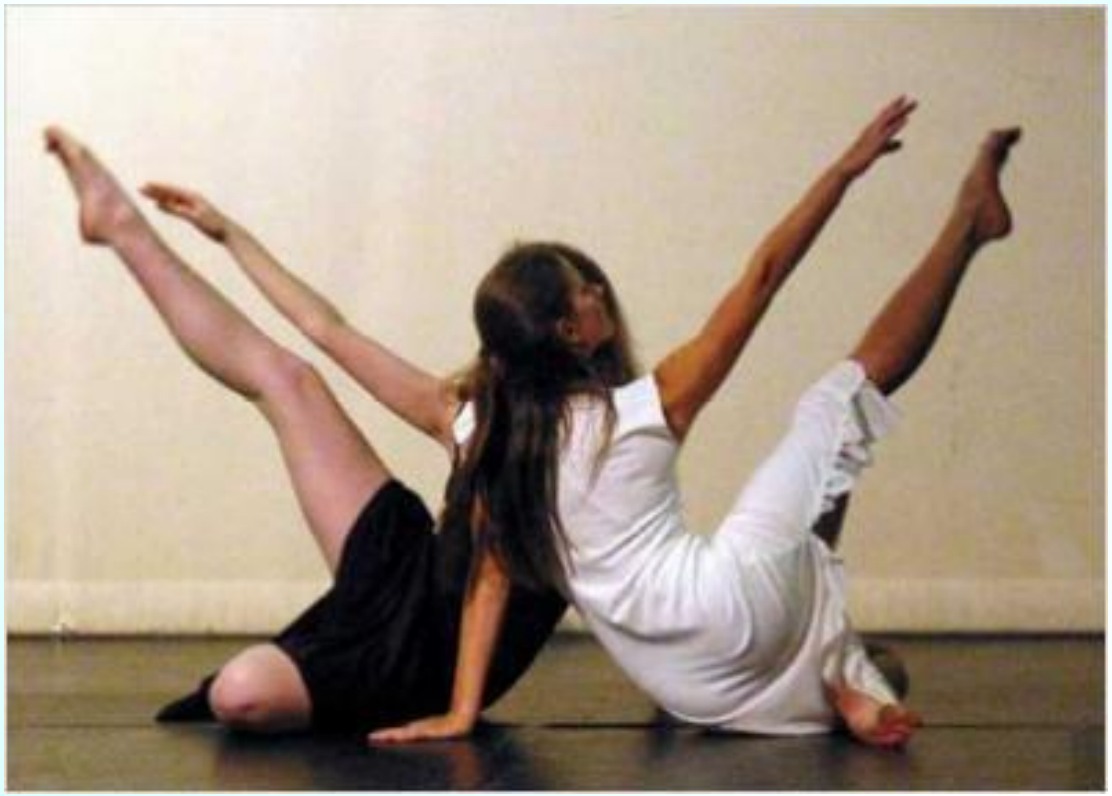

Симметрия в танцевальной постановке необходима, однако для произведения должного эффекта она должна сопровождаться асимметрией

http://www.idance.ru/articles/20/767p_sy4.jpg

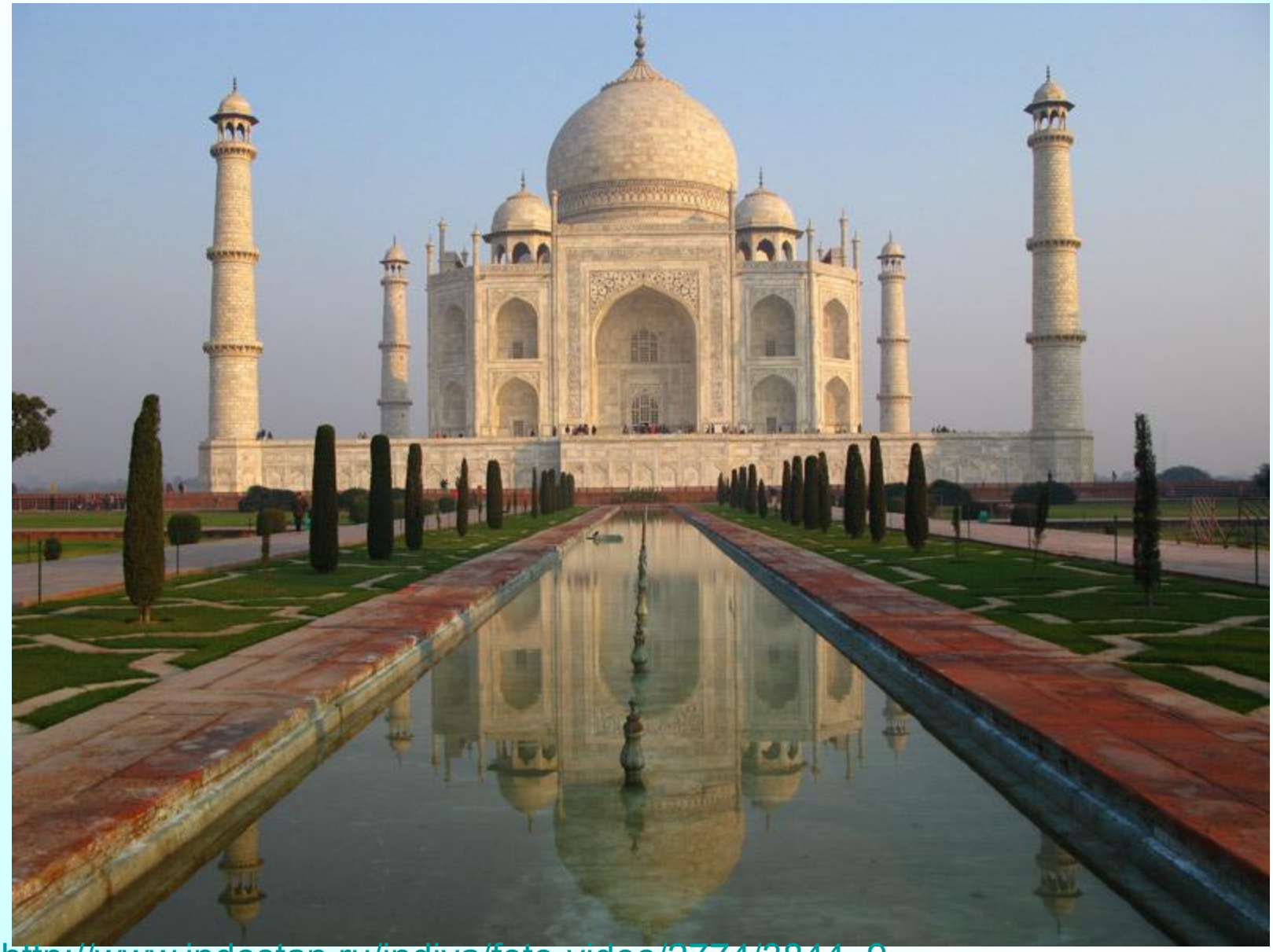

Символ вечной любви, Индии, симметрии, торжества персидской архитектуры - мавзолей Тадж-Махал

http://www.indostan.ru/indiya/foto-video/2774/3844_9_

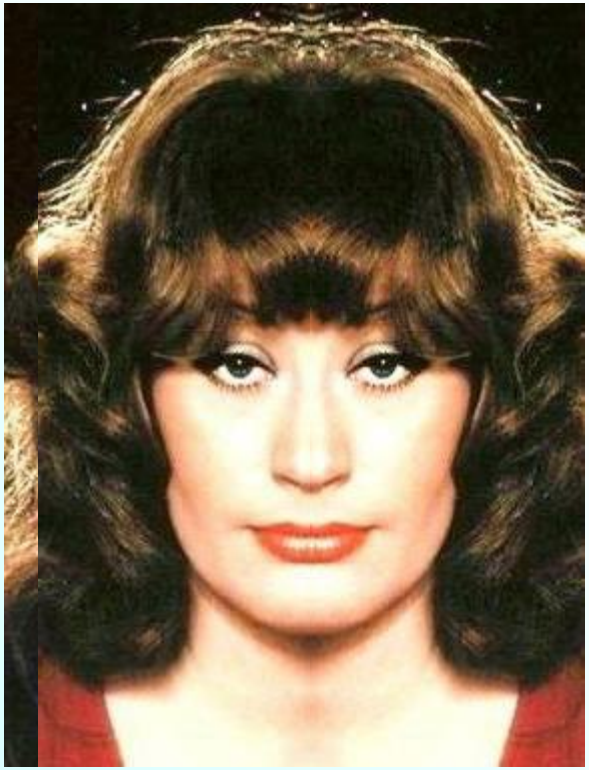

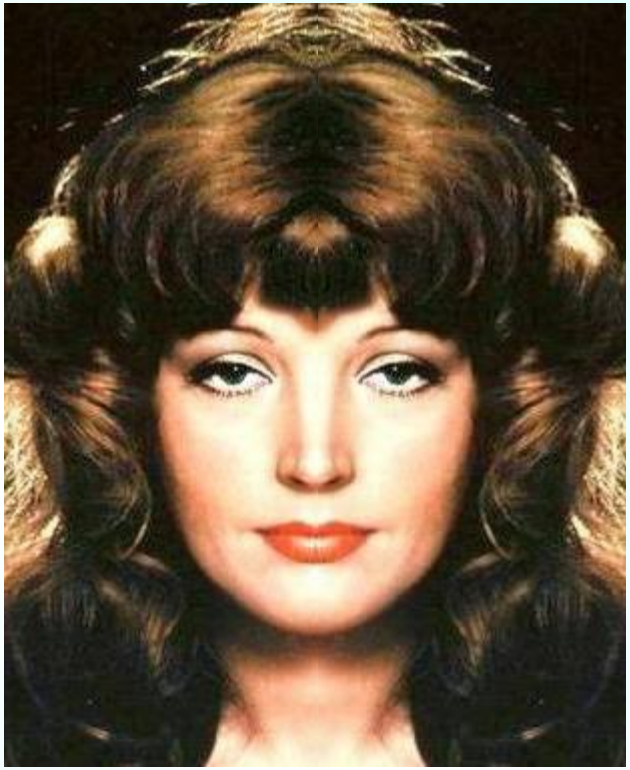

Узнаете этих женщин? Это очень известный человек в нашей стране. На одной картинке совмещены левые половинки фотографии-оригинала, на другой – правые. Кто же изображен на фотографии оригинале?

ОРИГИНАЛ

На самом деле лицо человека не является идеально симметричным.

http://viperson.ru/data/200708/Al1.jpg

Рассмотрим другую фотографию.

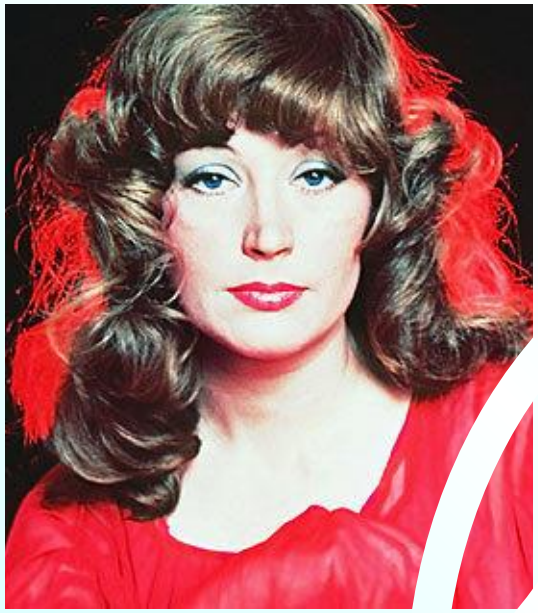

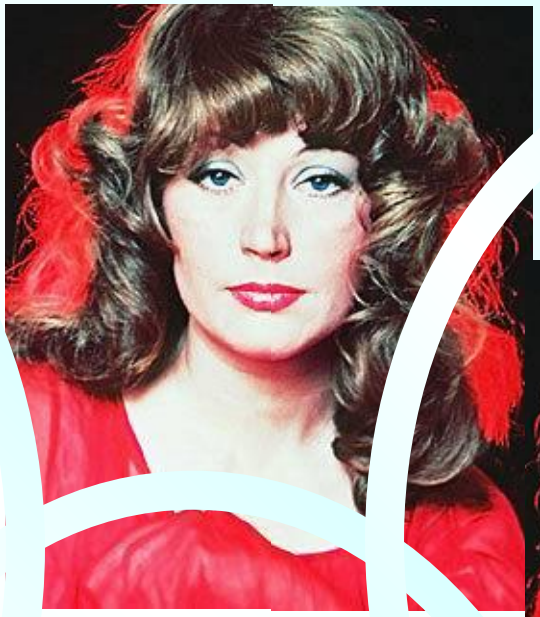

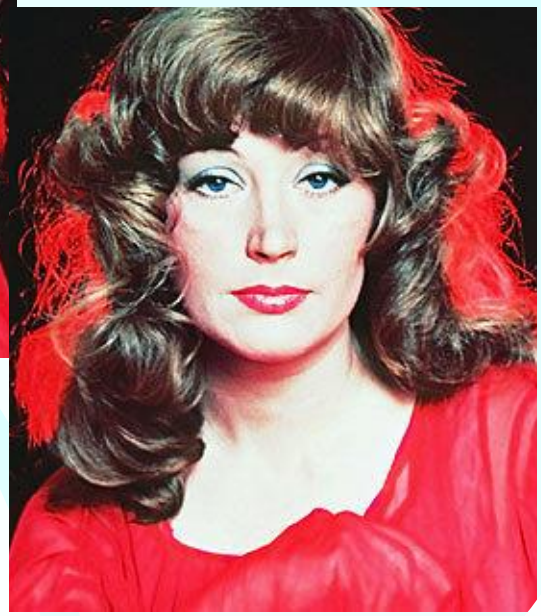

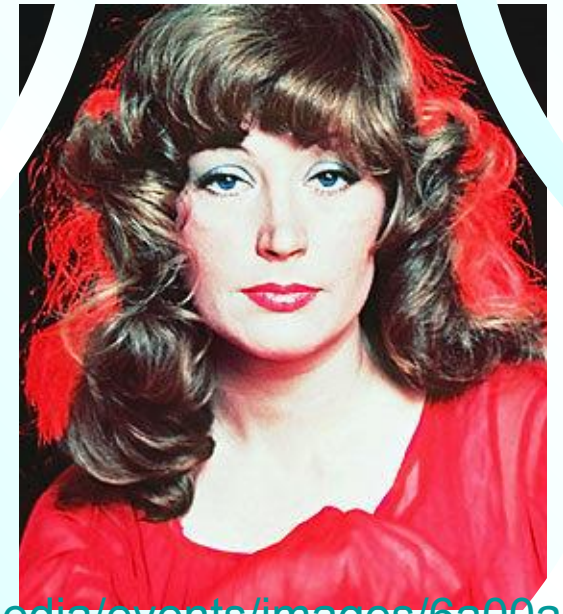

http://afisha.yandex.ru/media/events/images/6a00a930da073a0a935bea14964e33b2.jpg

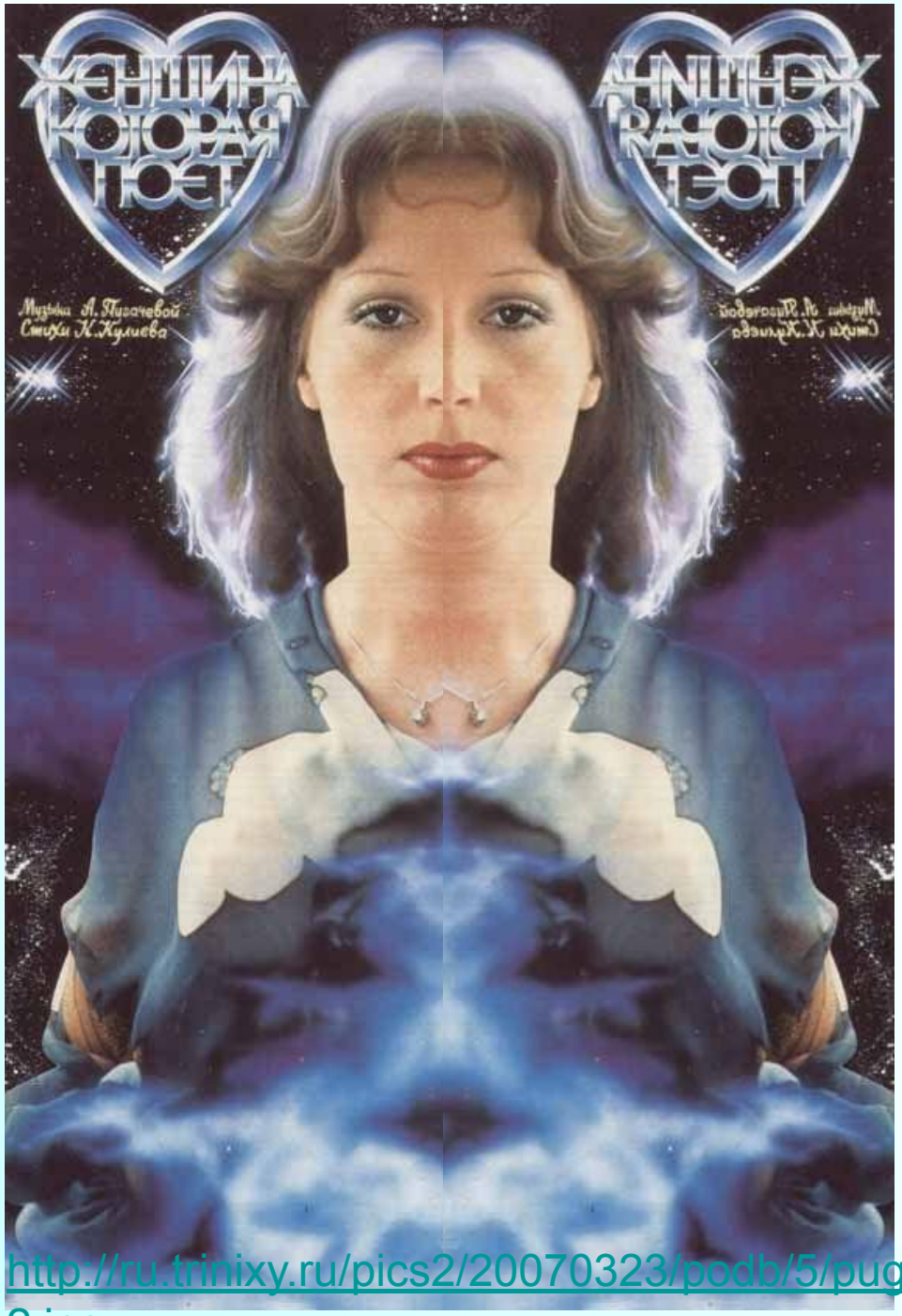

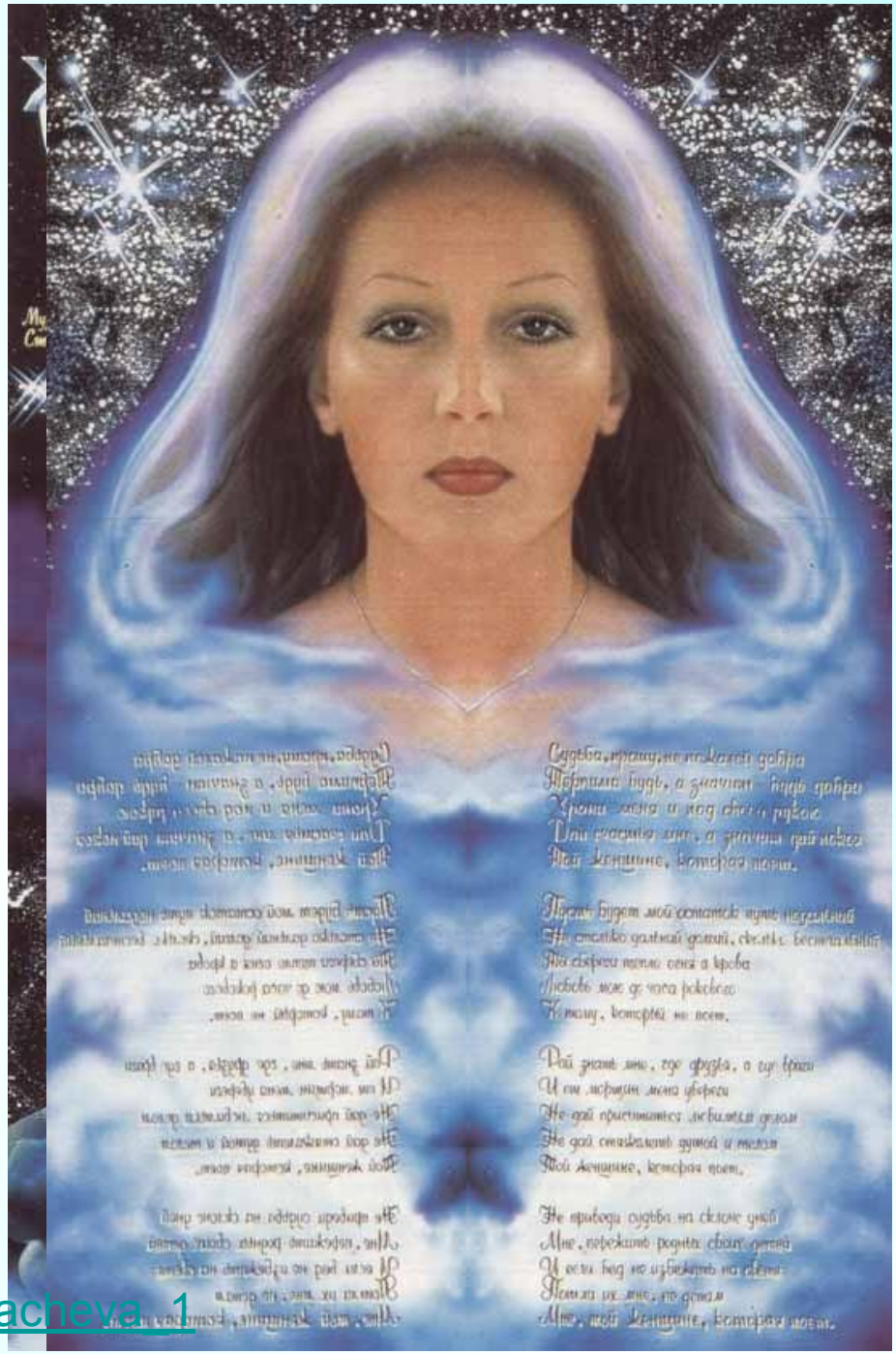

http://ru.trinixy.ru/pics2/20070323/podb/5/pugacheva_12.jpg

Симметрия на координатной плоскости

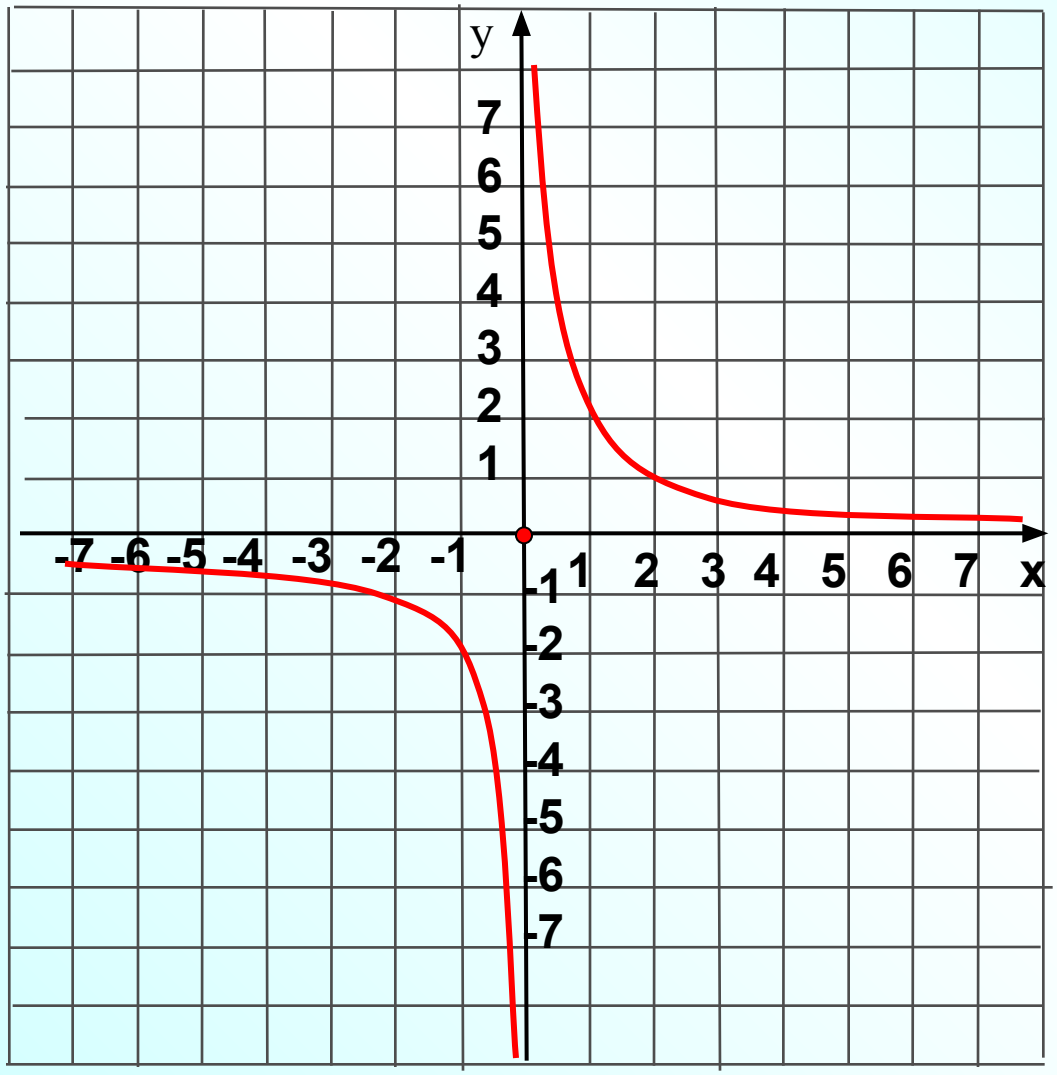

Центральная симметрия

Симметрия на координатной плоскости

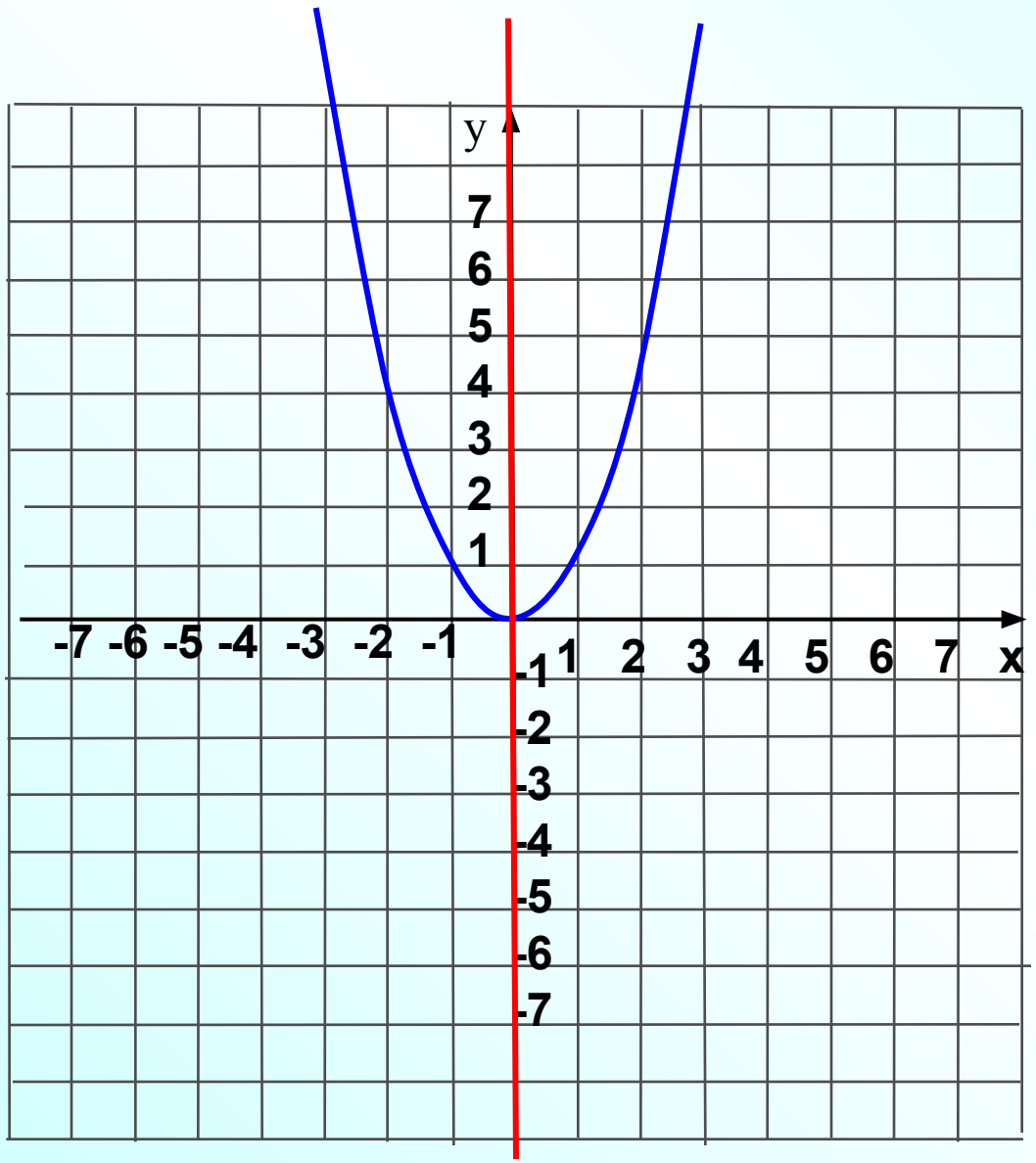

Осевая симметрия