ГИА - 2012

Открытый банк заданий по математике.

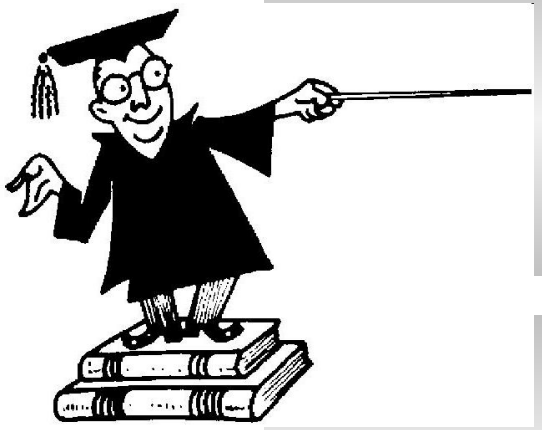

Задача №4

Каратанова Марина Николаевна
МОУ СОШ №256 городского округа ЗАТО
г.Фокино Приморского края

Задание 4 (№ 132751)

Мальчик прошел от дома по направлению на запад 800 м. Затем повернул на север и прошел 600 м. На каком расстоянии (в метрах) от дома оказался мальчик?

1000

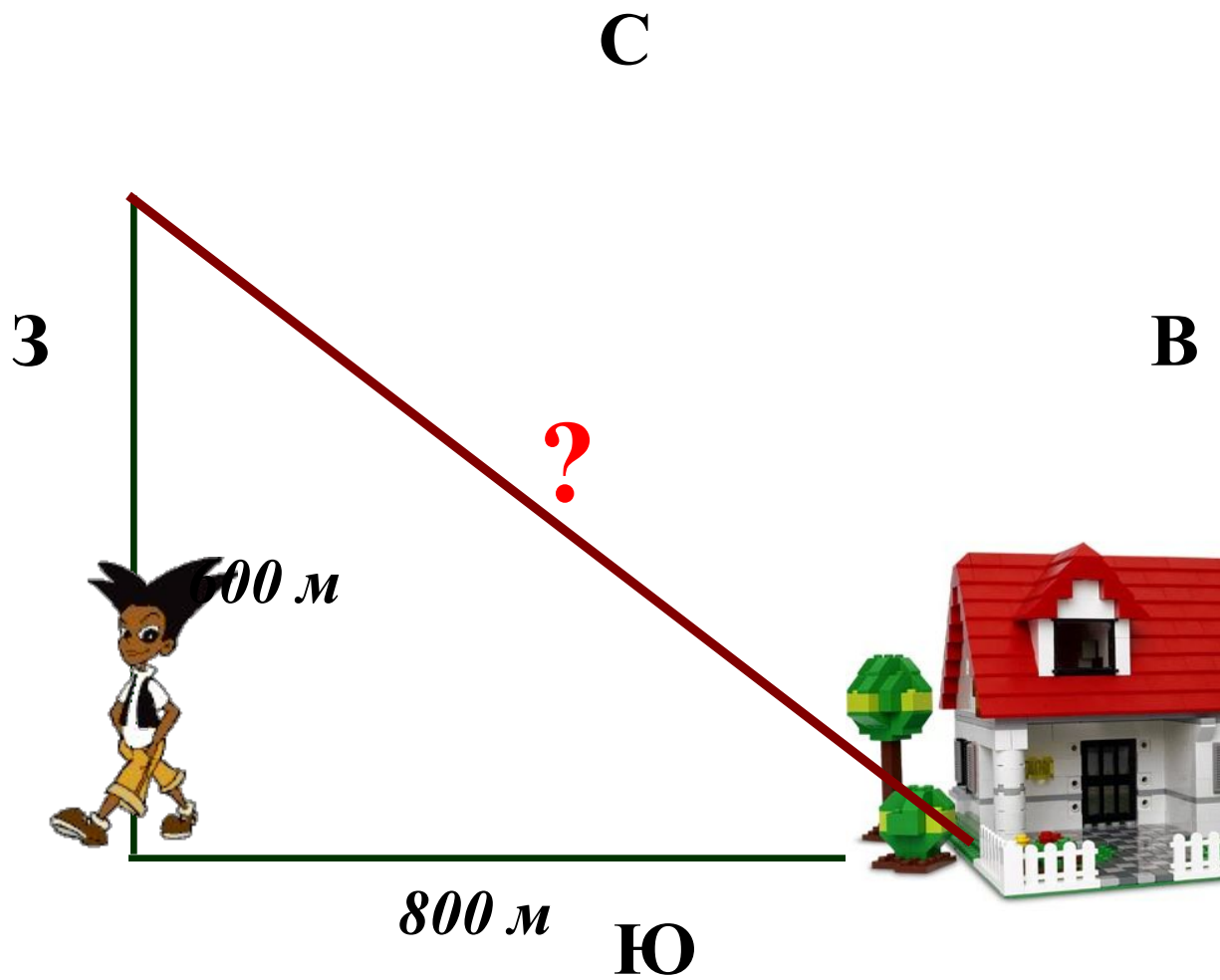

Задание 4 (№ 132752)

Девочка прошла от дома по направлению на запад 500 м. Затем повернула на север и прошла 300 м. После этого она прошла на восток еще 100 м. На каком расстоянии (в метрах) от дома оказалась девочка?

Подсказка

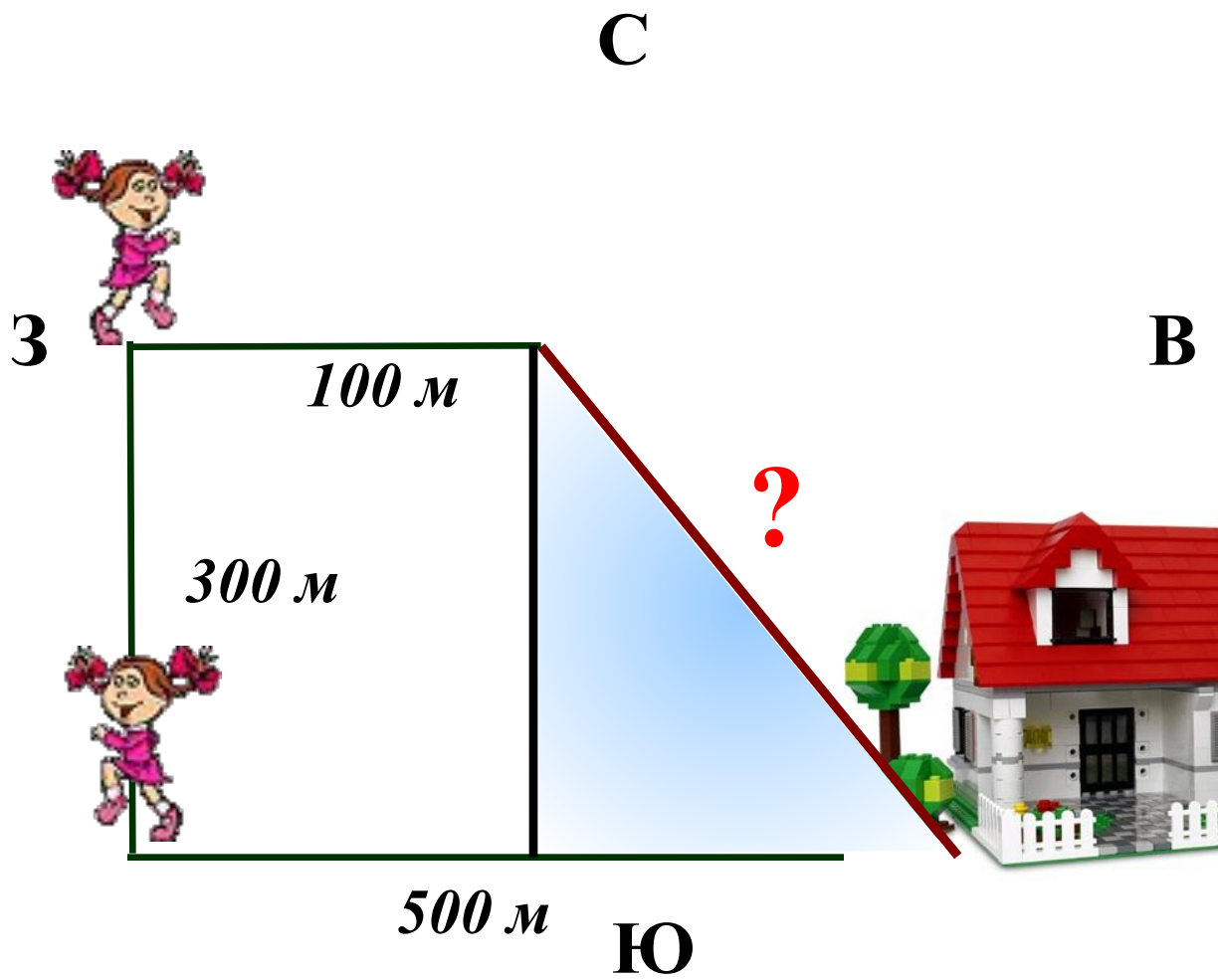

500

Задание 4 (№ 132753)

Мальчик и девочка, расставшись на перекрестке, пошли по взаимно перпендикулярным дорогам, мальчик со скоростью 4 км/ч, девочка – 3 км/ч. Какое расстояние (в км) будет между ними через 30 минут?

Подсказка

30 мин $= 0{,}5$ ч

$S = vt$

$S_д = 3 \cdot 0{,}5 = 1{,}5$

$S_м = 4 \cdot 0{,}5 = 2$

$\sqrt{2{,}25 + 4} = 2{,}25$

$$\boxed{2{,}25}$$

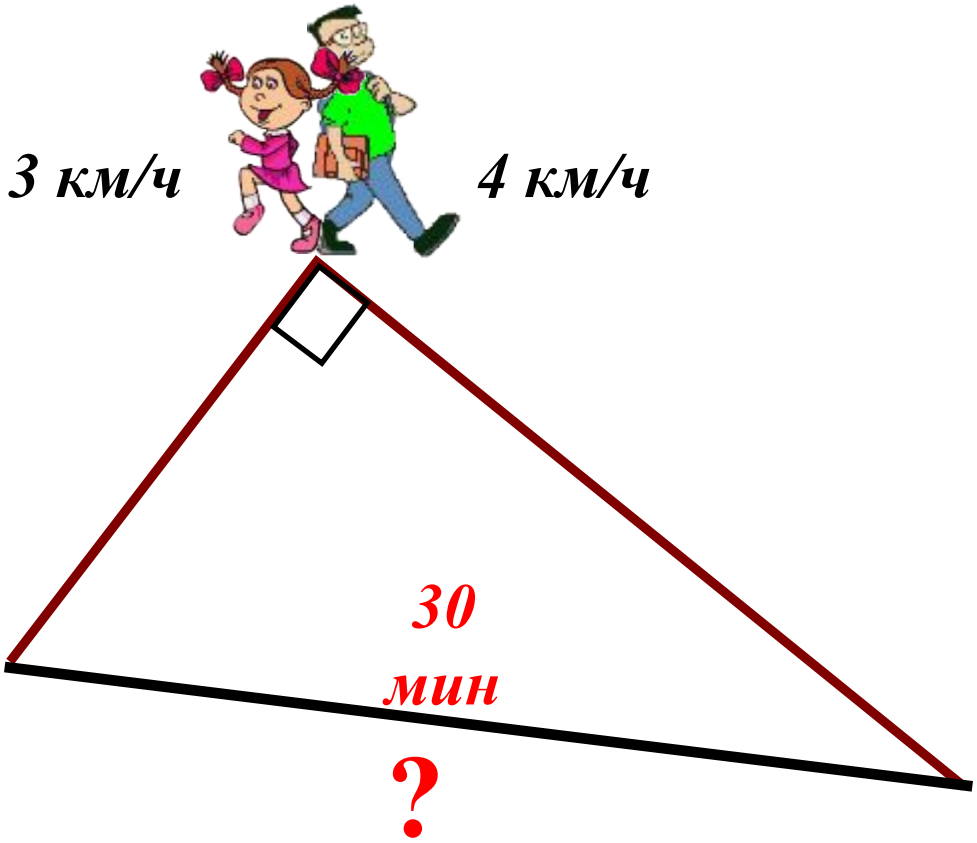

Задание 4

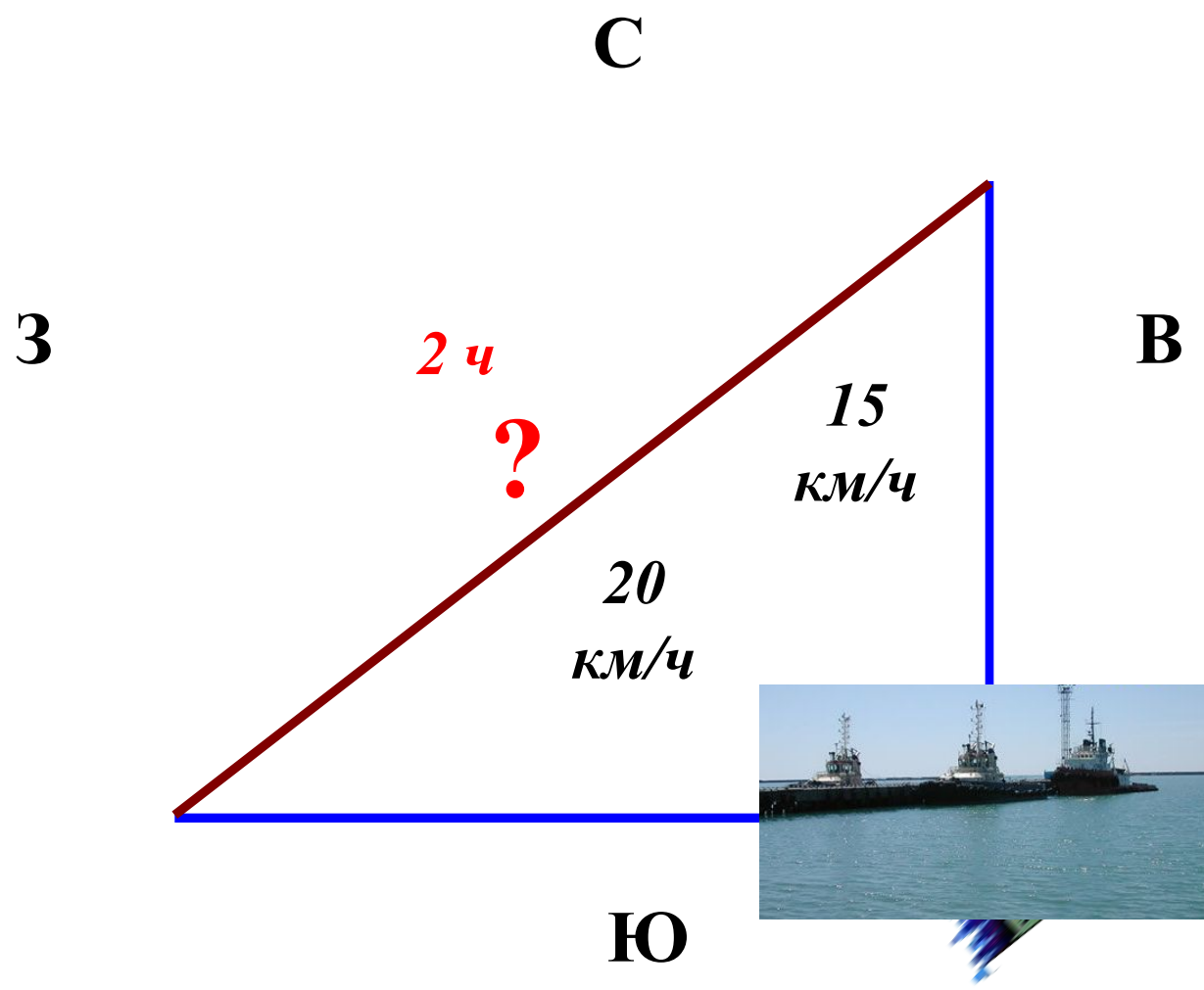

(№ 132754)

Два парохода вышли из порта, следуя один на север, другой на запад. Скорости их равны соответственно 15 км/ч и 20 км/ч. Какое расстояние (в километрах) будет между ними через 2 часа?

50

Задание 4 (№ 134313)

В 24 м одна от другой растут две сосны. Высота одной 30 м, а другой — 12 м. Найдите расстояние (в метрах) между их верхушками.

Подсказка (2)

Рассмотреть подобные треугольники

ΔABC и ΔAKM

$$\frac{BC}{KM} = \frac{AC}{MC} = \frac{AB}{AK}$$

50

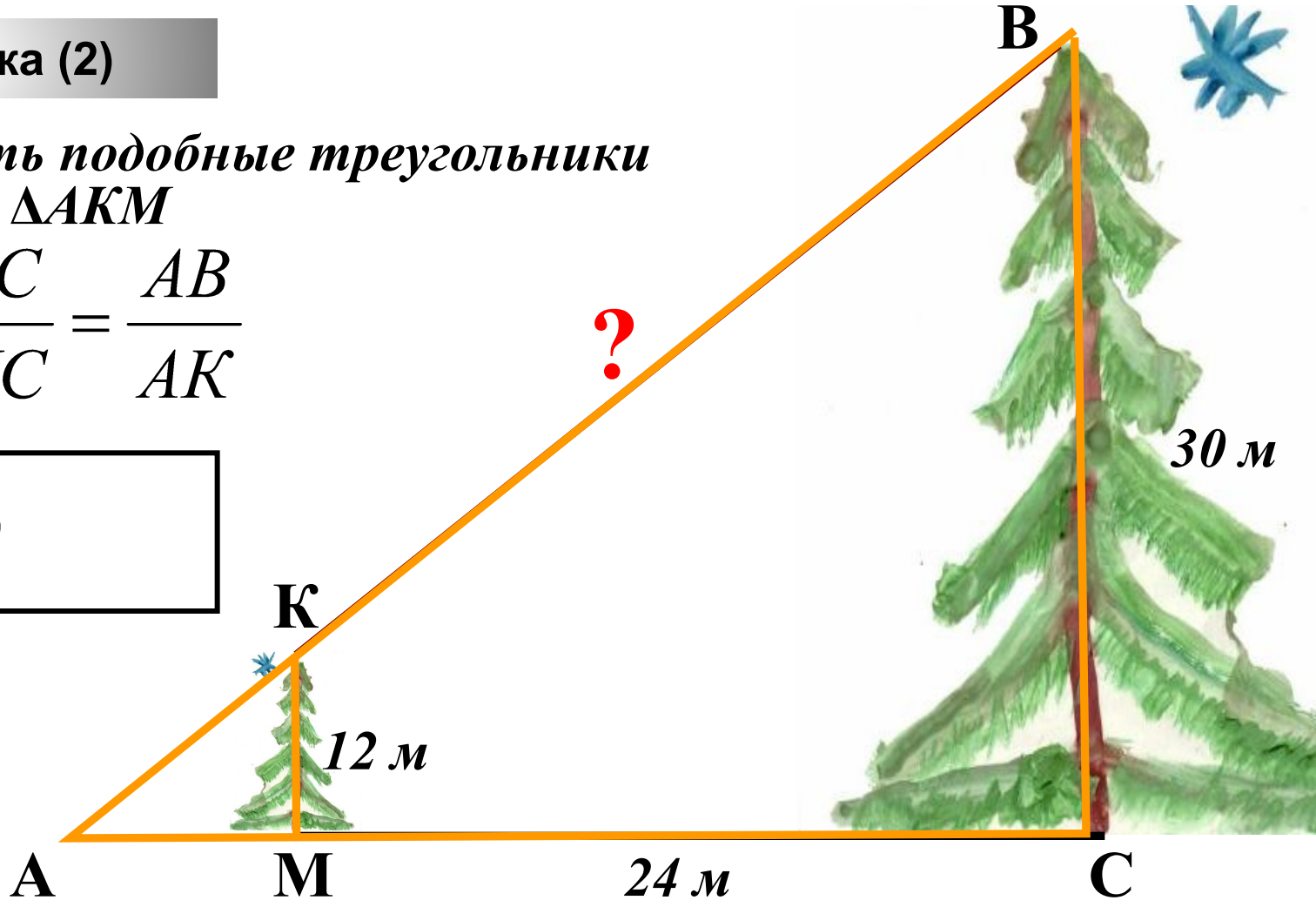

Задание 4

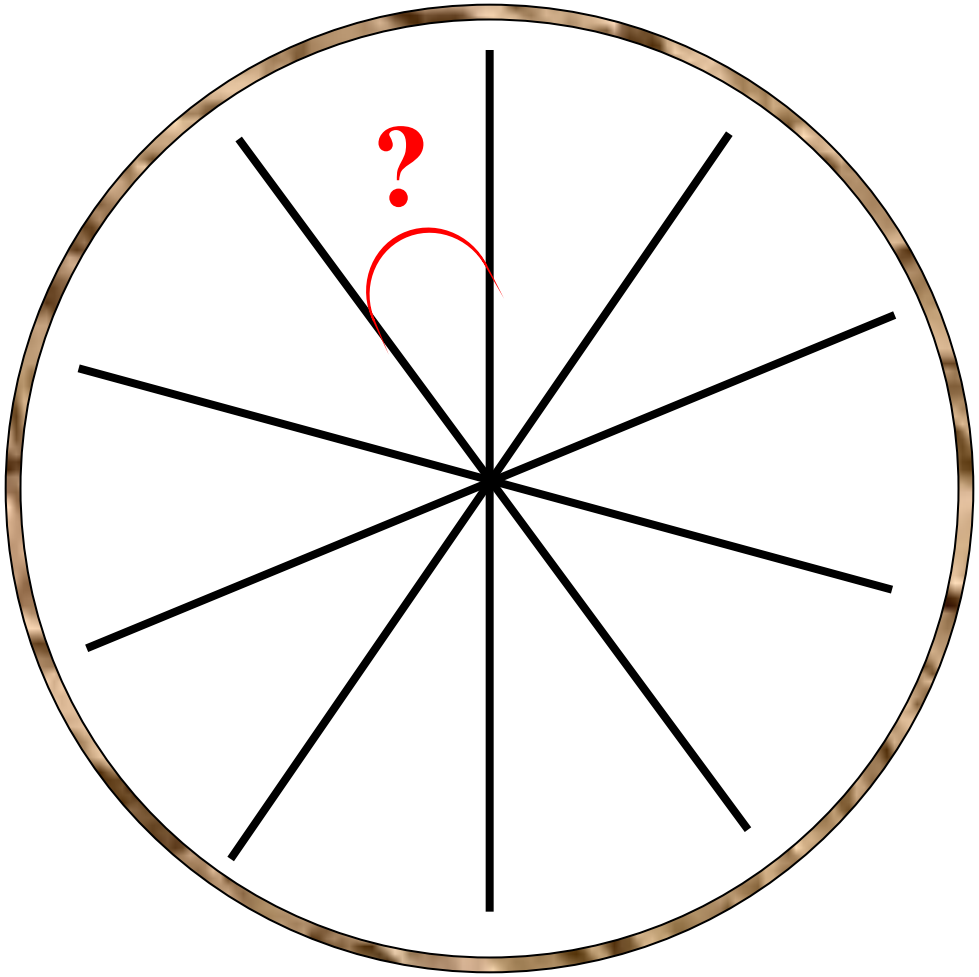

(№ 134817)

Колесо имеет 10 спиц.
Найдите величину угла (в градусах), который образуют две соседние спицы.

36

Задание 4

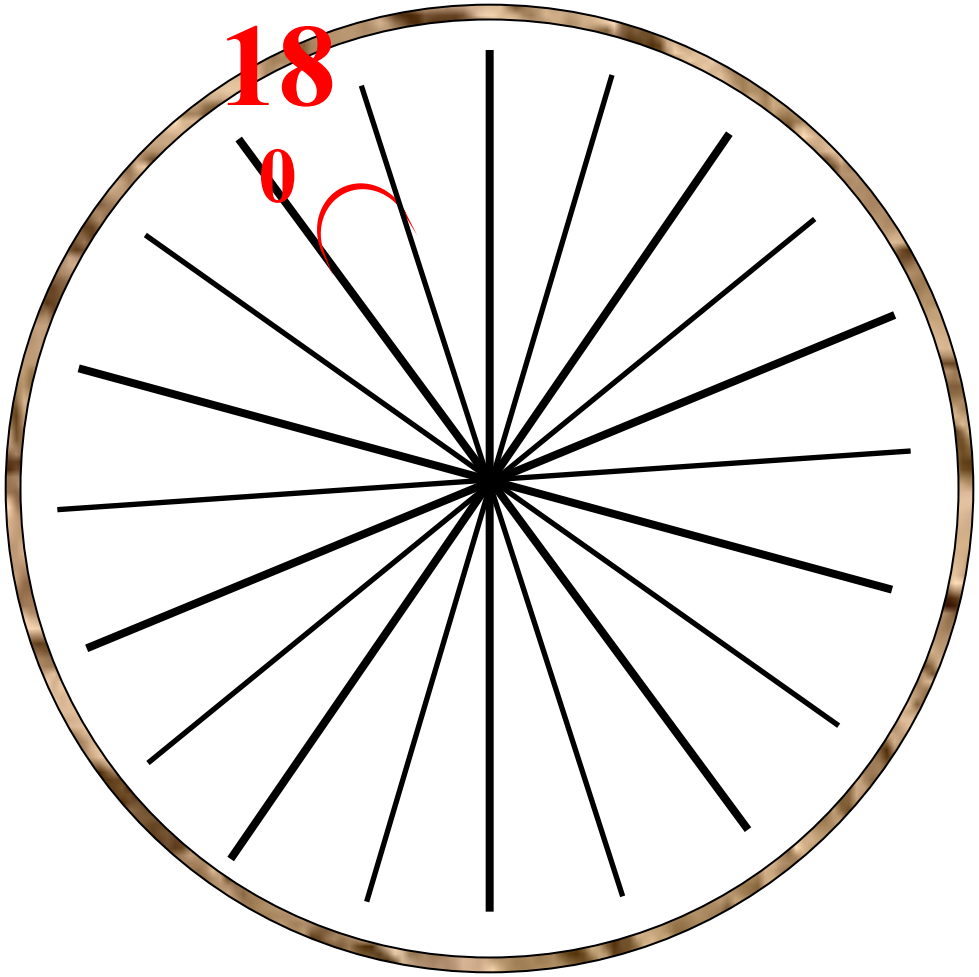

(№ 132757)

Сколько спиц в колесе, если угол между соседними спицами равен 18^0 ?

20

Задание 4 (№ 132758)

Какой угол (в градусах) образуют минутная и часовая стрелки часов в 5 ч?

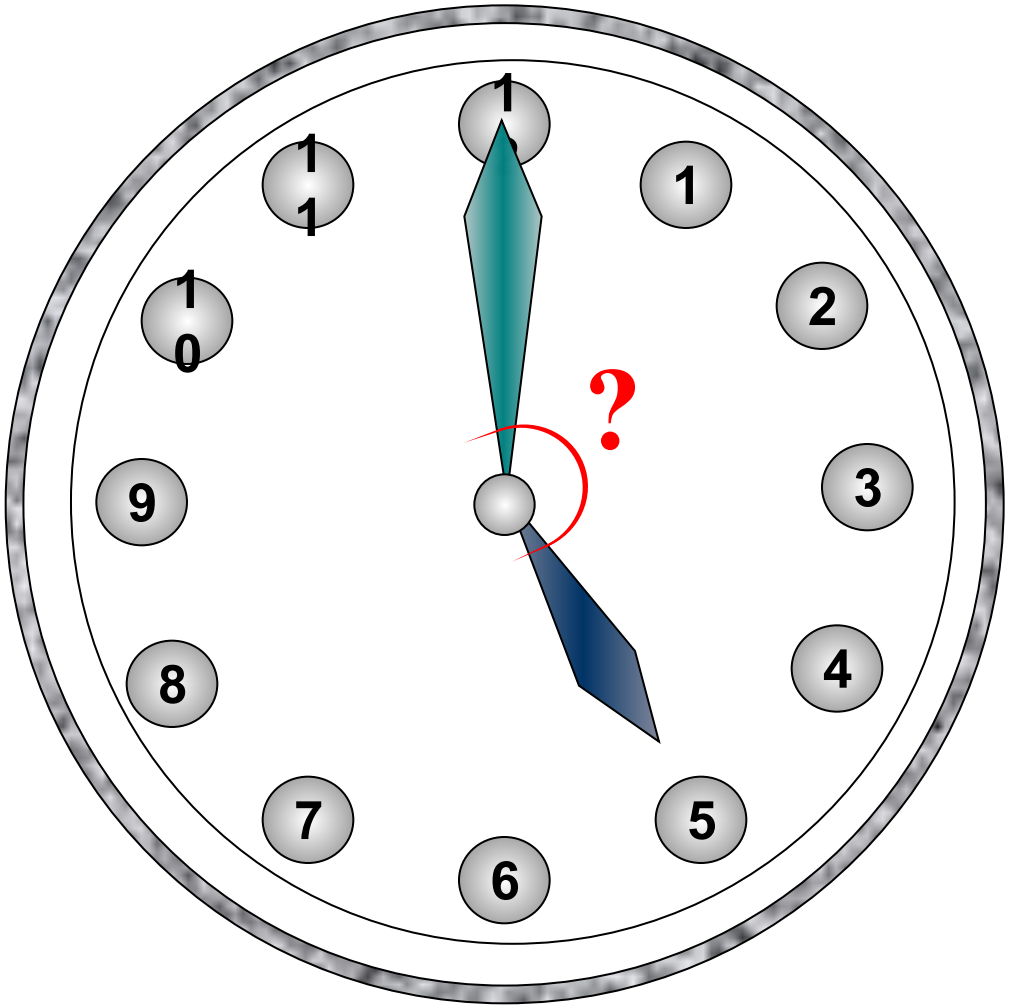

150

Задание 4 (№ 132759)

Какой угол (в градусах) описывает минутная стрелка за 10 мин?

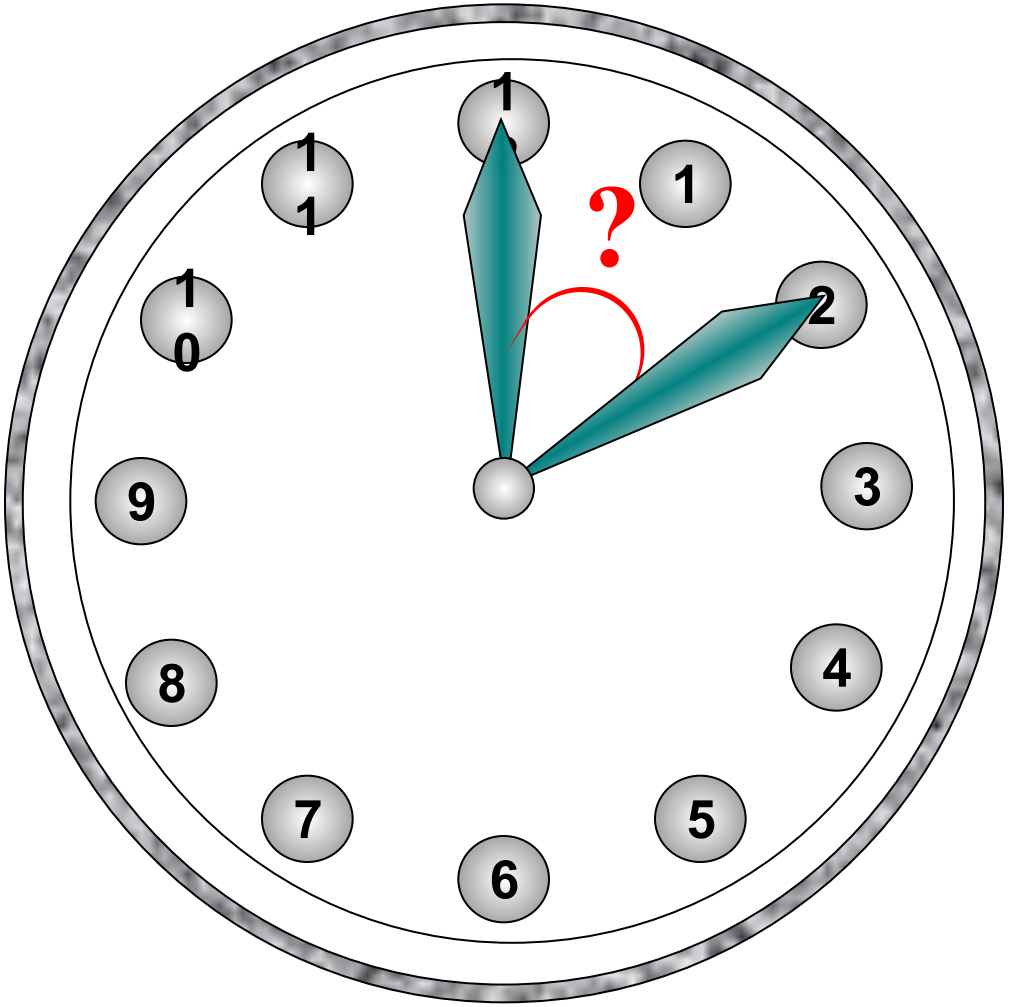

60

Задание 4 (№ 132760)

Какой угол (в градусах) описывает часовая стрелка за 20 мин?

Подсказка

$$20\ мин = \frac{1}{3}\ ч$$

10

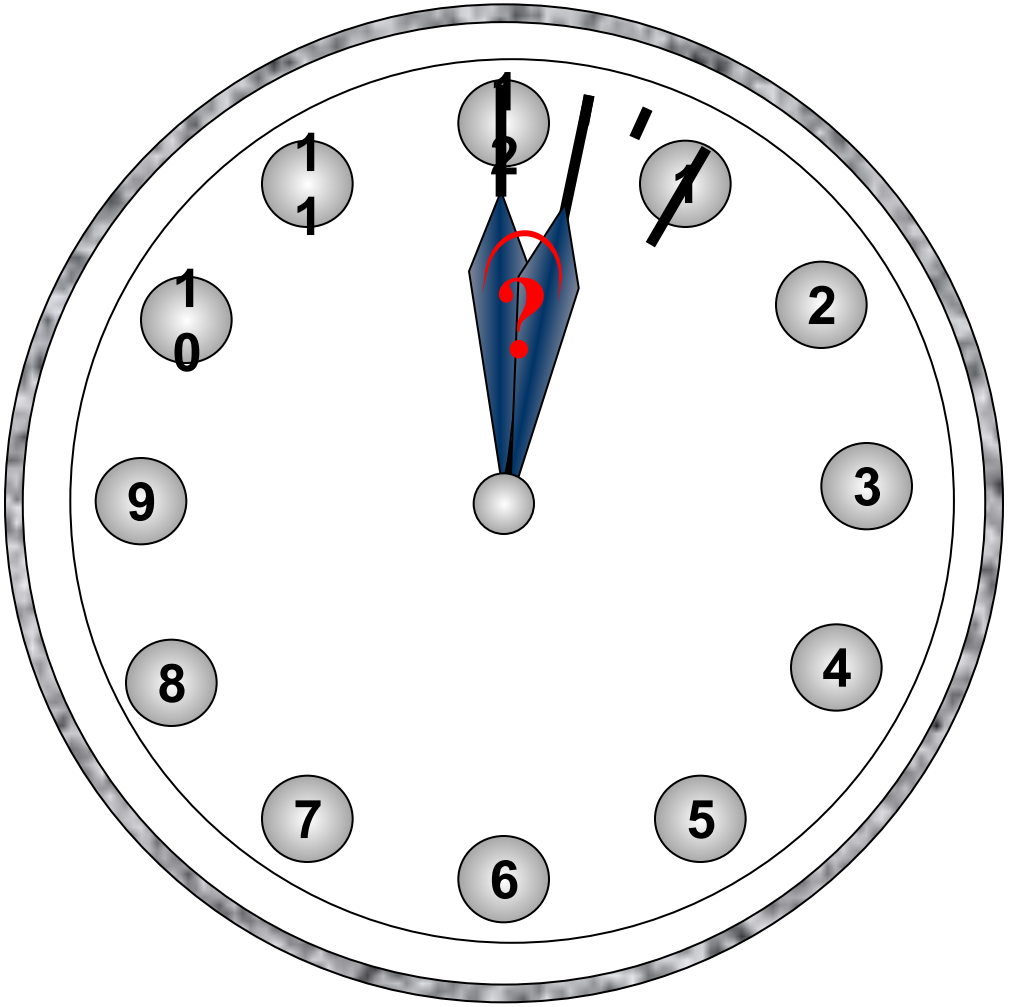

Задание 4

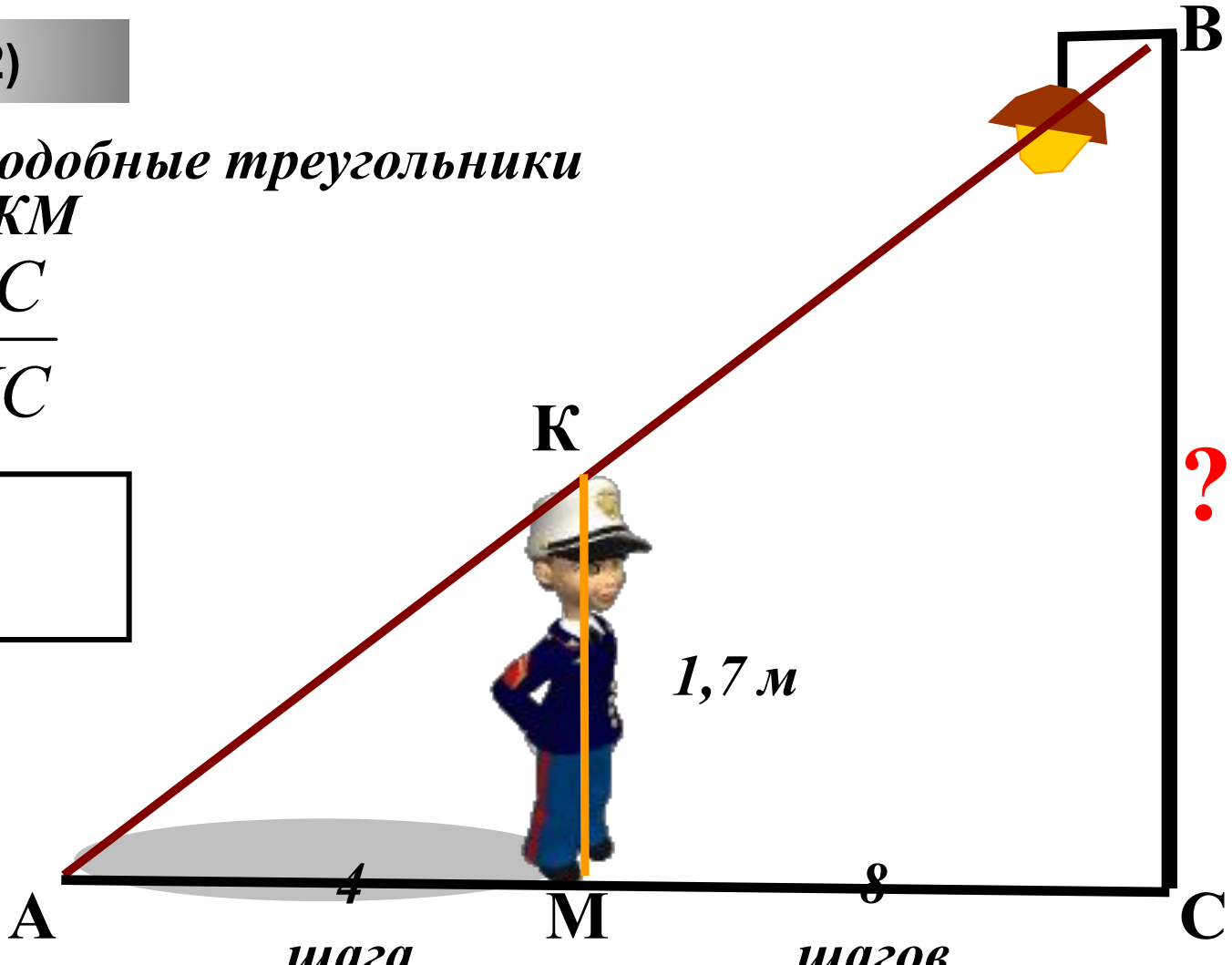

(№ 132764)

Человек ростом 1,7 м стоит на расстоянии 8 шагов от столба, на котором висит фонарь. Тень человека равна четырем шагам. На какой высоте (в метрах) расположен фонарь?

Подсказка (2)

Рассмотреть подобные треугольники

ΔABC и ΔAKM

$$\frac{BC}{KM} = \frac{AC}{MC}$$

5,1

Задание 4
(№ 132765)

Человек ростом 1,8 м стоит на расстоянии 12 м от столба, на котором висит фонарь на высоте 5,4 м. Найдите длину тени человека в метрах.

Подсказка (2)

Рассмотреть подобные треугольники
ΔABC и ΔAKM

$$\frac{BC}{KM} = \frac{AC}{MC}$$

6

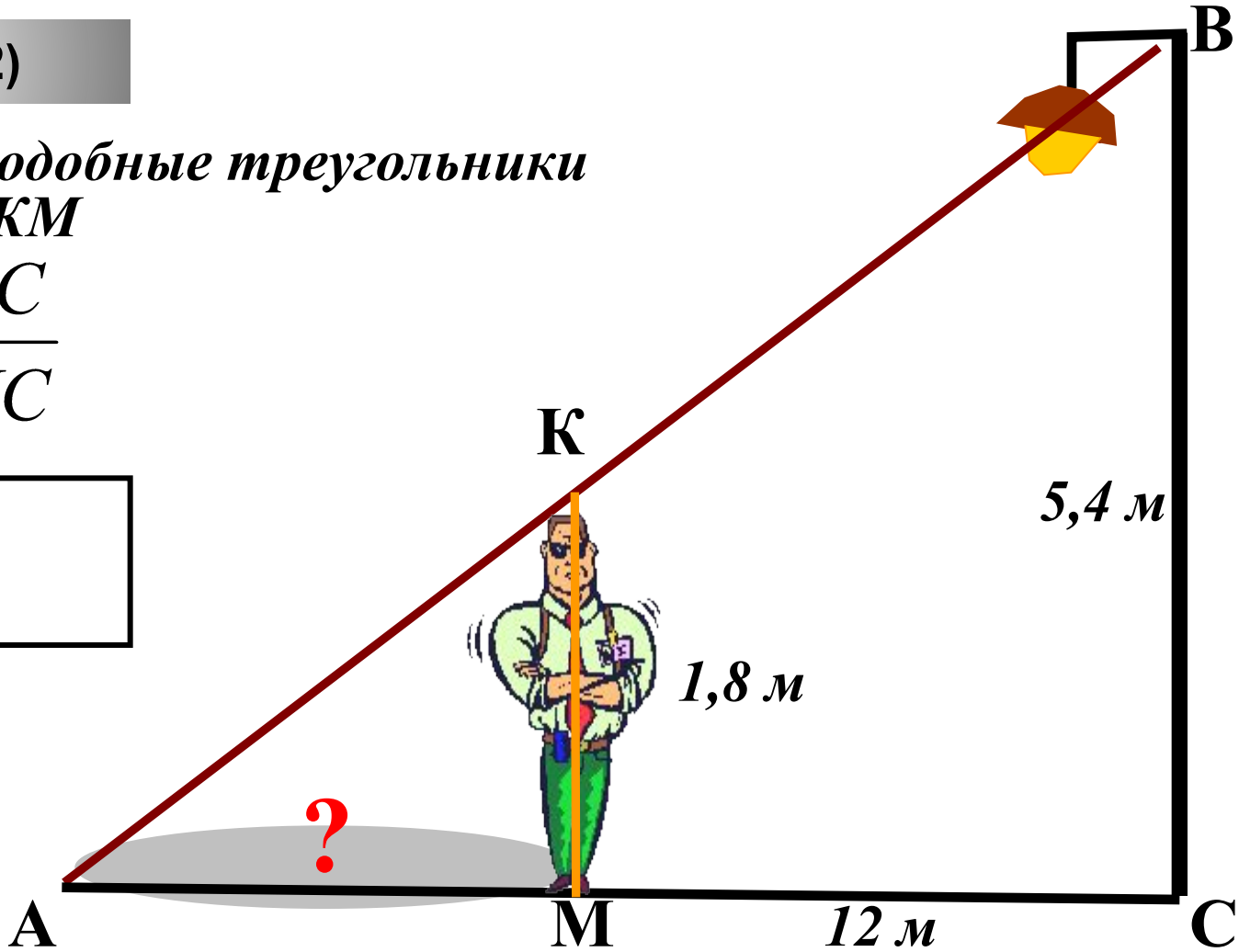

Задание 4

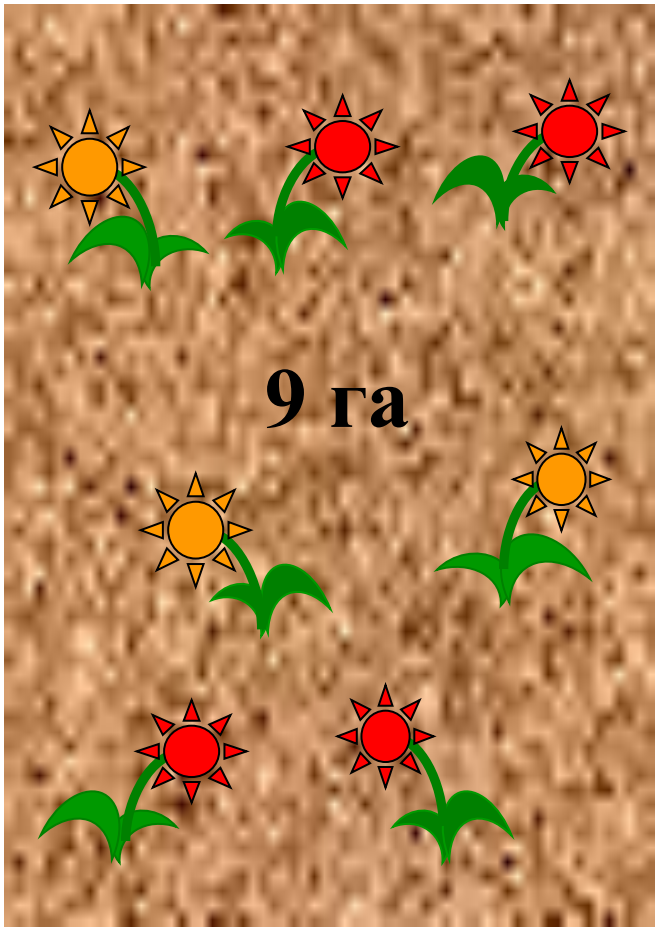

(№ 132766)

Площадь прямоугольного земельного участка равна 9 га, ширина участка равна 150 м.
Найдите длину этого участка в метрах.

Подсказка

$1\ га = 10000\ м^2$

$S = ab$

600

?

150 м

Задание 4

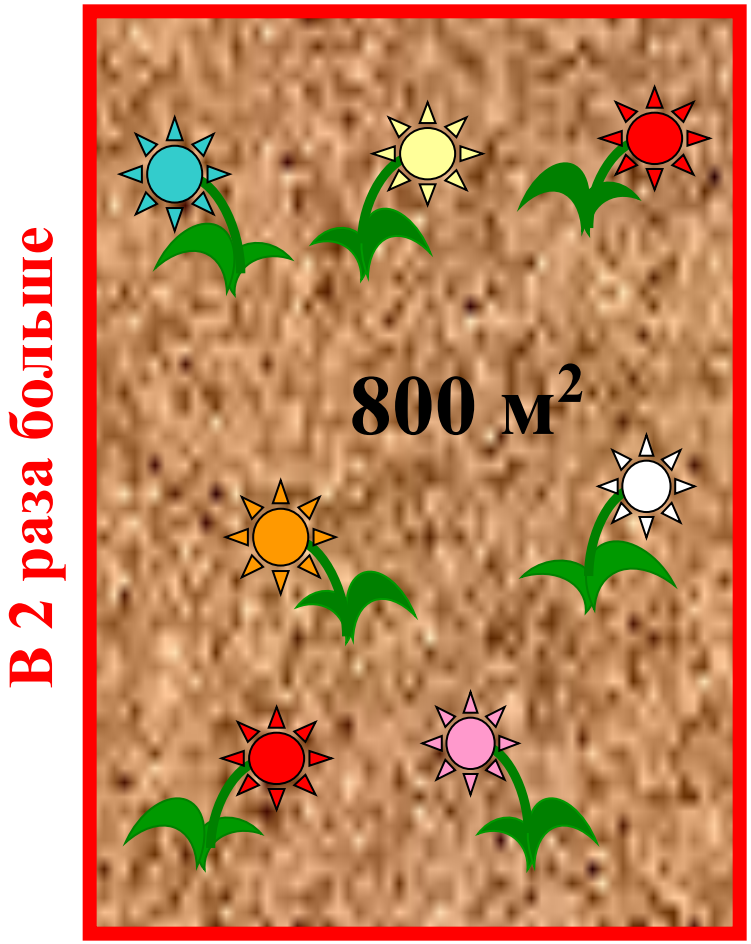

(№ 132767)

Найдите периметр прямоугольного участка земли, площадь которого равна 800 м^2 и одна сторона в 2 раза больше другой. Ответ дайте в метрах.

Подсказка

$$P = 2(a + b)$$

$$\boxed{120}$$

При создании презентации были использованы задачи с сайта
«Открытый банк заданий по математике»
ГИА – 2012.

http://www.mathgia.ru:8080/or/gia12/Main.html?view=Pos

Анимированные картинки:

http://www.smayli.ru/smile/detia-311.html
http://www.smayli.ru/smile/detia-318.html
http://www.smayli.ru/smile/ludia-918.html
http://www.smayli.ru/smile/ludia-916.html
http://www.smayli.ru/smile/transporta-692.html

Картинки:

http://images.yandex.ru (по запросу)