# Задачи на построение

**Учебник "Геометрия 7-9" Автор Л.С. Атанасян**

Методическая разработка Макиева Лариса Анатольевна. МБОУ гимназия № 4, г. Владикавказ, РСО-Алания.

# Введение

- **Геометрические инструменты школьника и инженера**

**1.Линейка.**

**2.Циркуль.**

**3.Транспортир.**

# Набор инструментов

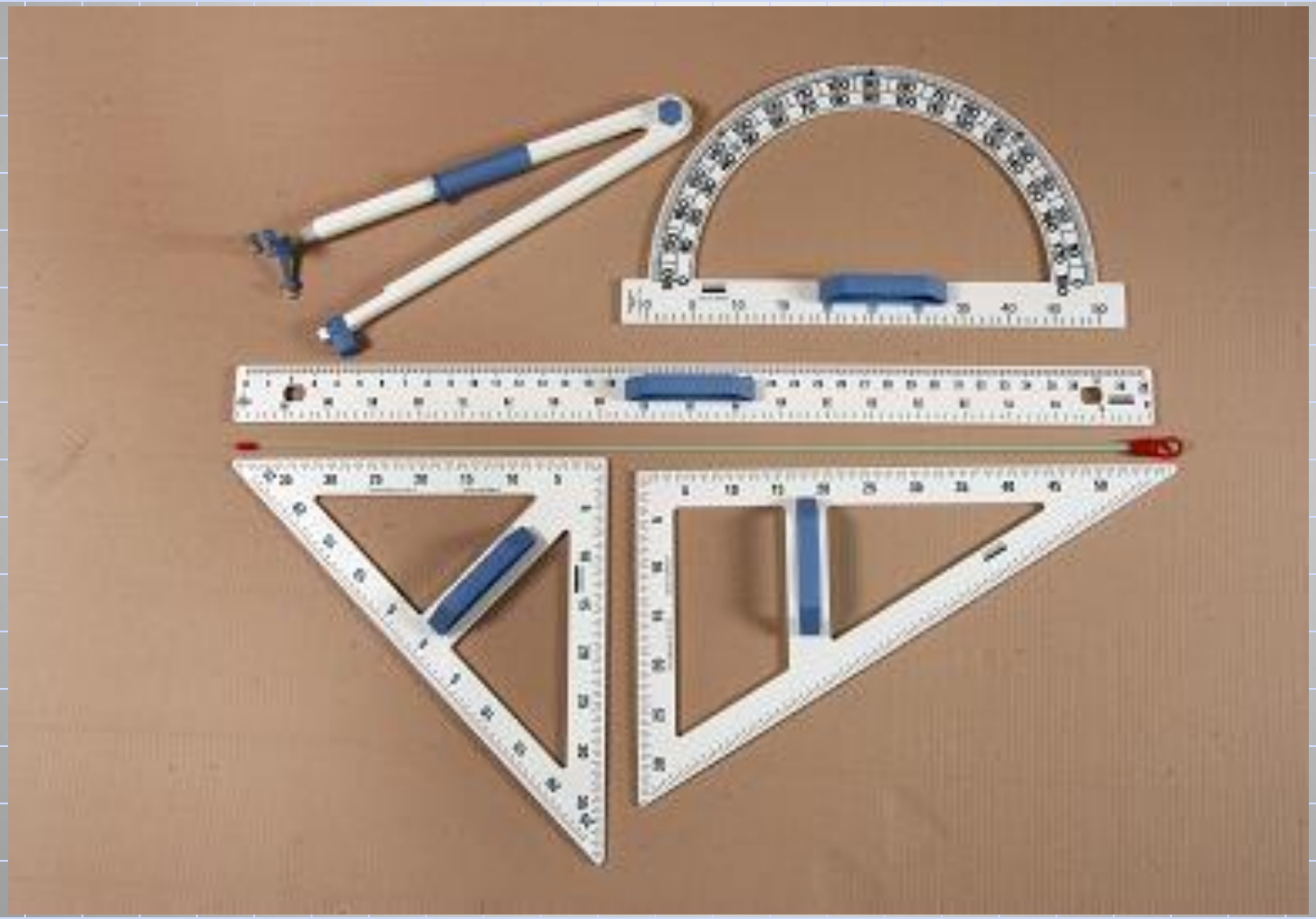

# Набор инструментов

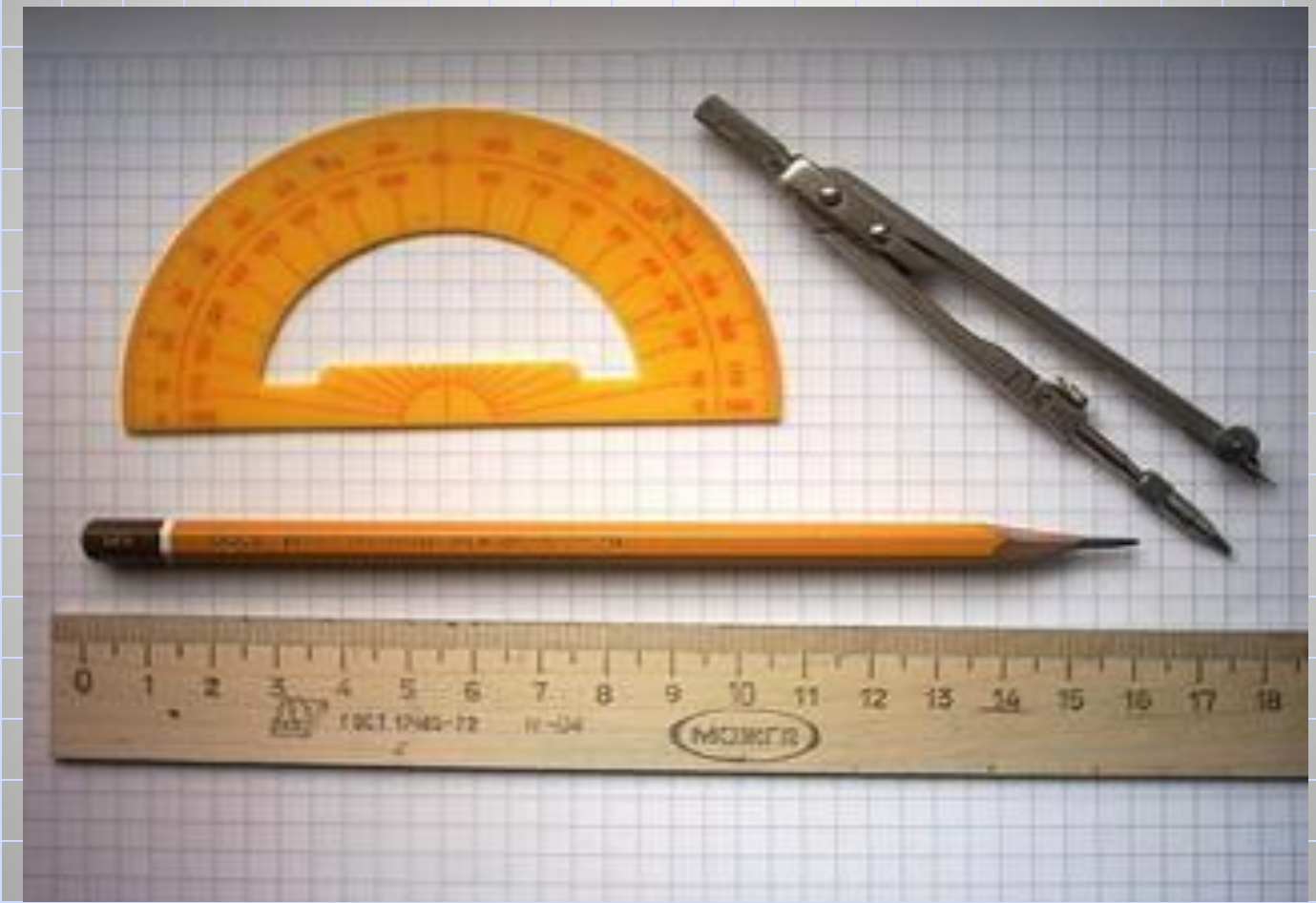

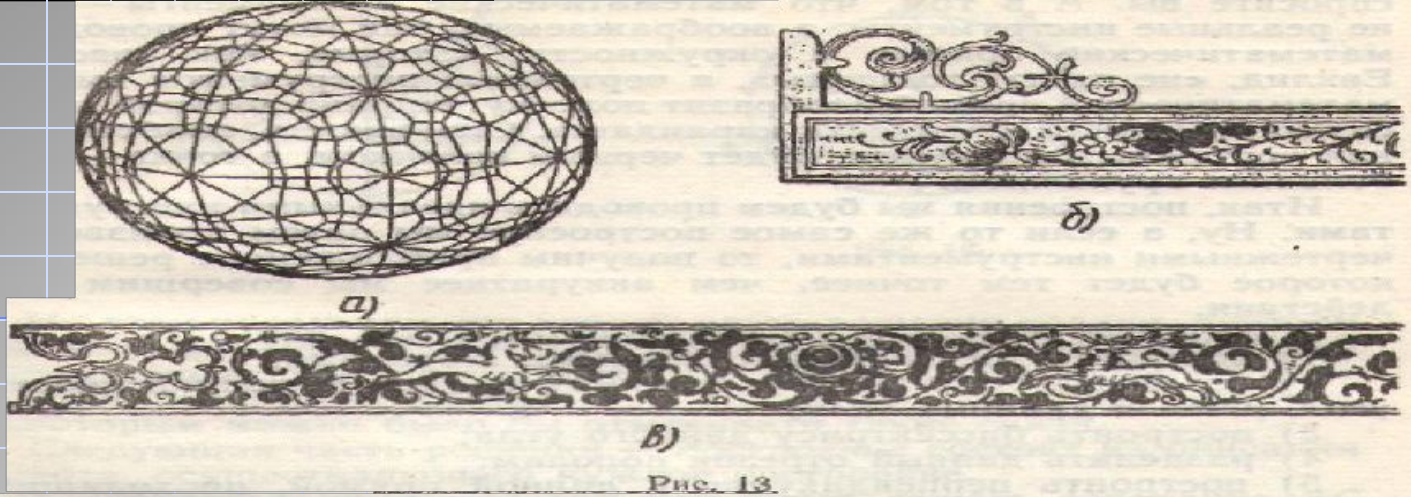


Рис. 13

ла» и «удвоение куба». Подробнее об этих задачах мы поговорим позже, а сейчас убедимся в великолепных возможностях этих инструментов.

Но сначала совершим подмену инструментов: чертежные инструменты заменим на математические. «В чем разница?» —

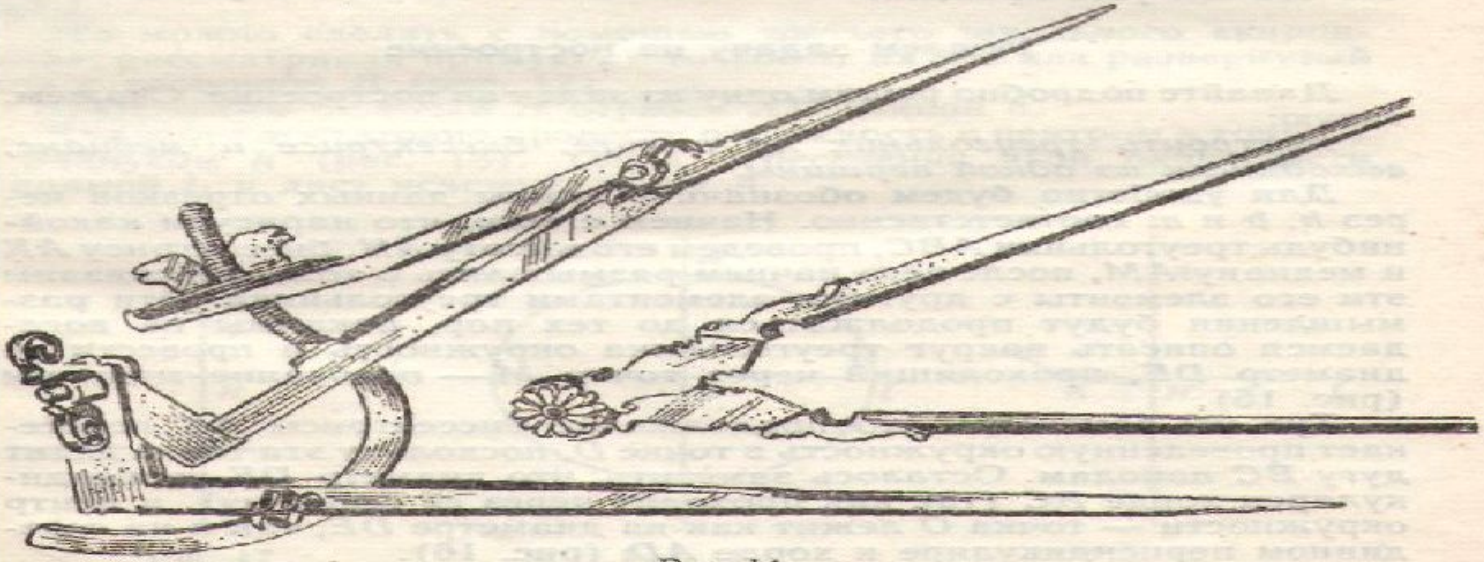

Рис. 14

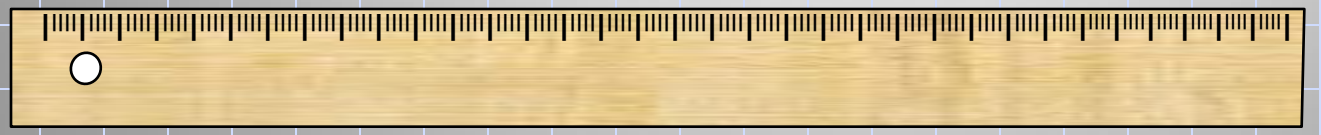

В геометрии выделяют задачи на построение, которые можно решить только с помощью двух инструментов: циркуля и линейки без масштабных делений.

Линейка позволяет провести произвольную прямую, а также построить прямую, проходящую через две данные точки;
с помощью циркуля можно провести окружность произвольного радиуса, а также окружность с центром в данной точке и радиусом, равным данному отрезку.

## План решения задачи на построение.

- Анализ ( нахождение связи между элементами геометрической фигуры).

Построение с обязательным описанием хода его выполнения.

Доказательство получения искомой фигуры.

Исследование.

# Построение угла, равного данному.

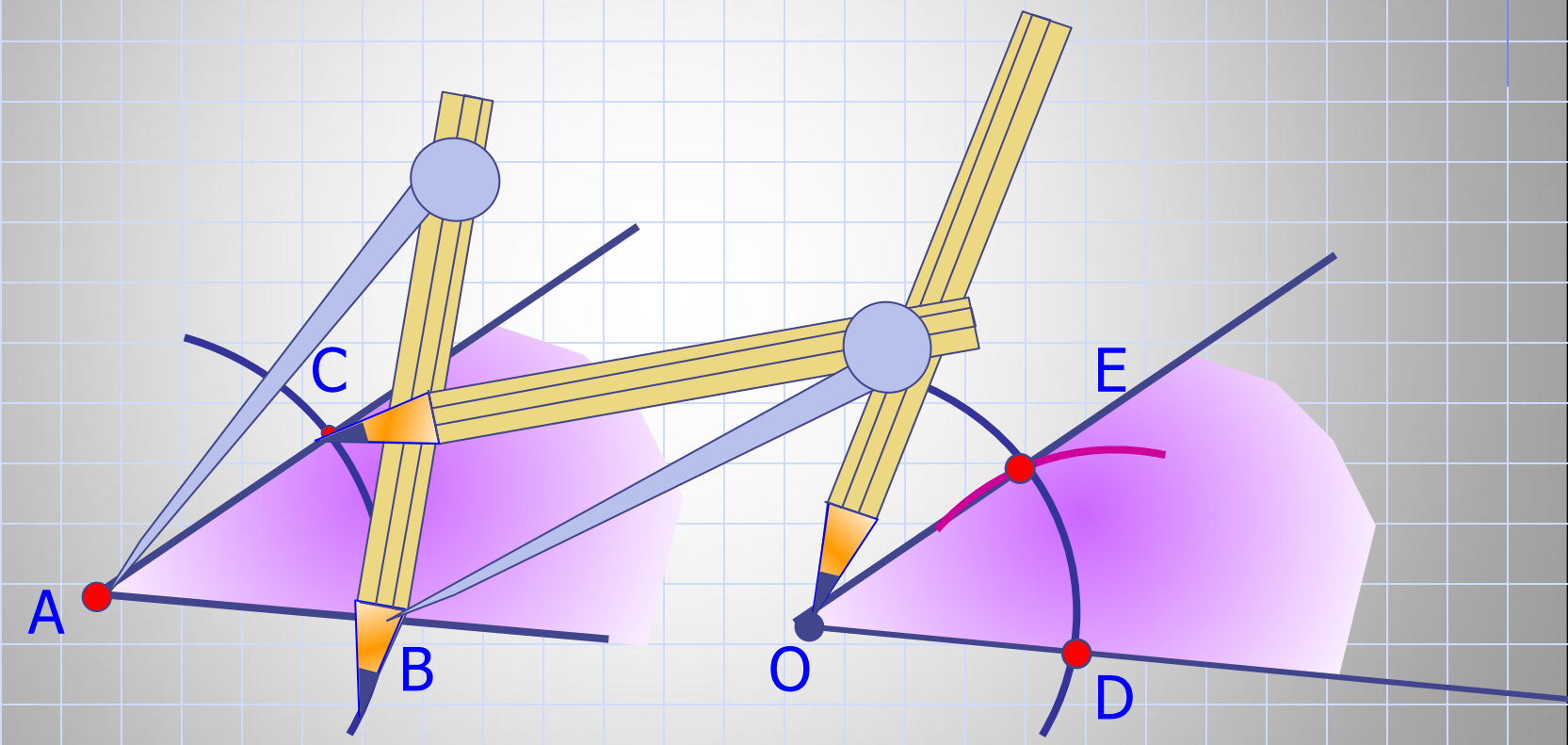

Показ

Дано: угол А.

Построим угол, равный данному.

Теперь докажем, что построенный угол равен данному.

# Построение угла, равного данному.

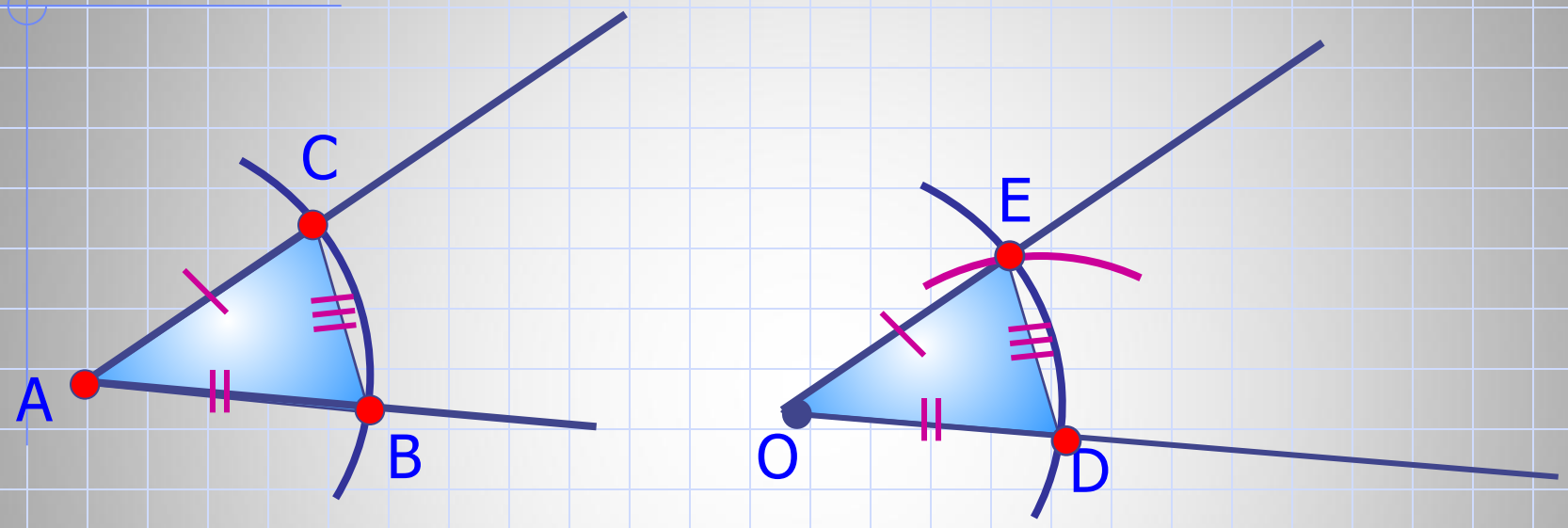

Показ

Дано: угол А.

Построили угол О.

Доказать: $\angle A = \angle O$

Доказательство: рассмотрим треугольники ABC и ODE.

1. AC=OE, как радиусы одной окружности.
2. AB=OD, как радиусы одной окружности.
3. BC=DE, как радиусы одной окружности.

$\Delta ABC = \Delta ODE$ (3 приз.) $\Rightarrow \angle A = \angle O$

# Построение биссектрисы угла.

Показ

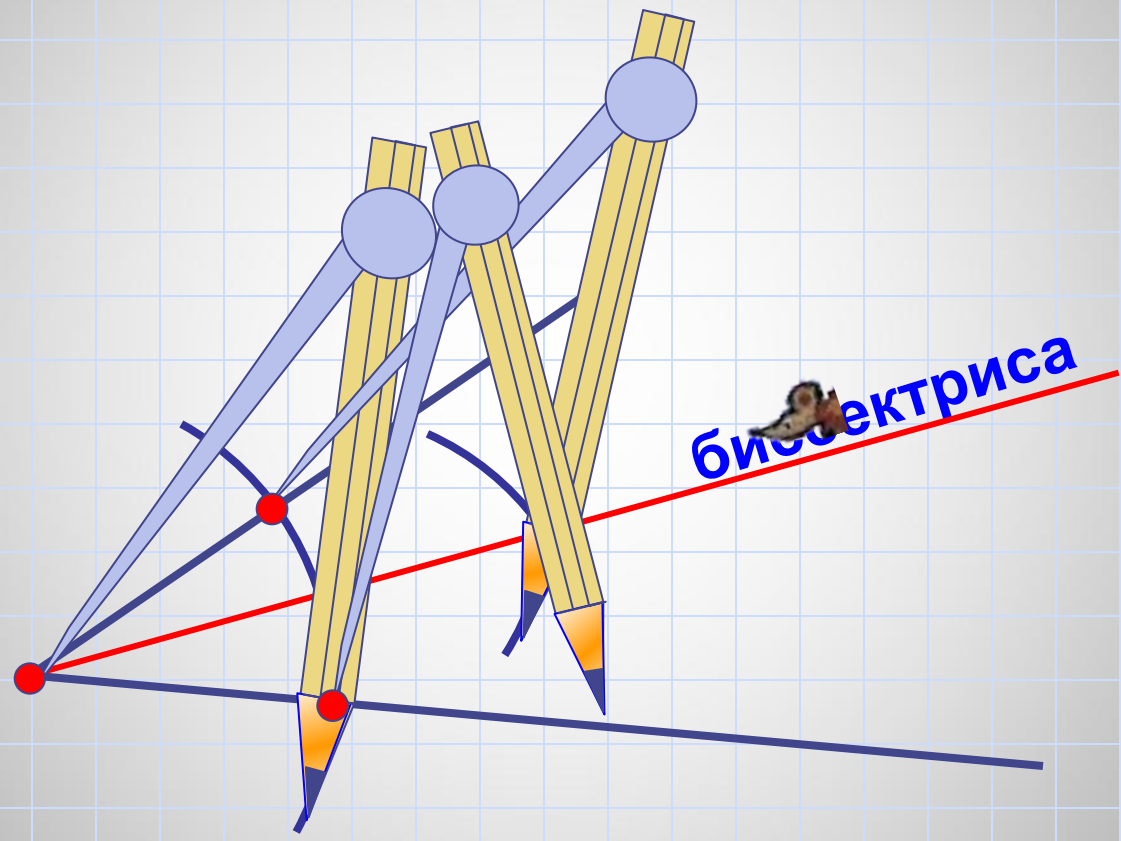

Докажем, что луч АВ – биссектриса $\angle A$

**П Л А Н**

1.

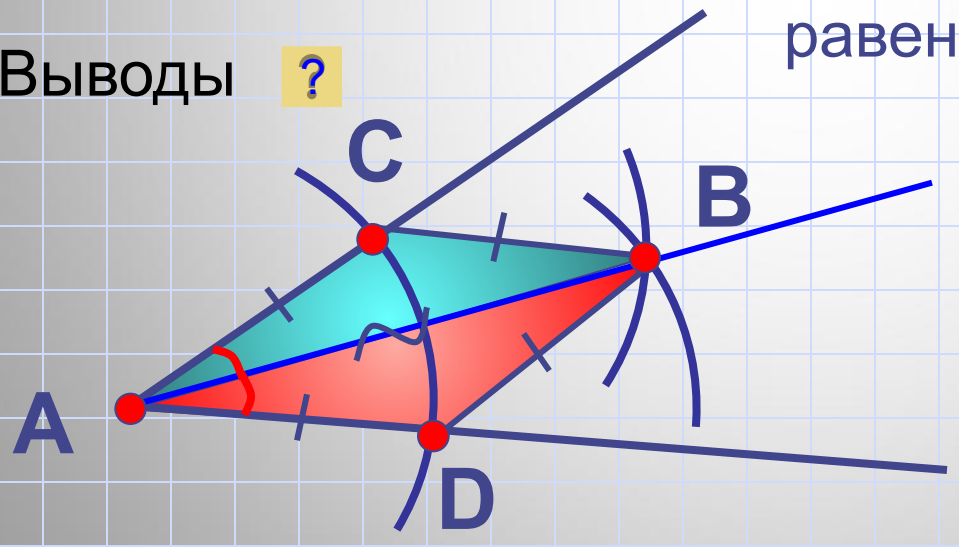

Дополнительное построение. ?
2. Докажем равенство треугольников $\Delta$ ACB и $\Delta$ ADB. ?

   1. AC=AD, как радиусы одной окружности.
   2. CB=DB, как радиусы одной окружности.
   3. AB – общая сторона.

$\Delta$ACB = $\Delta$ ADB, по *III* признаку равенства треугольников

3. Выводы ?

$$\angle CAB = \angle DAB$$

Луч АВ – биссектриса

# Построение перпендикулярных прямых.

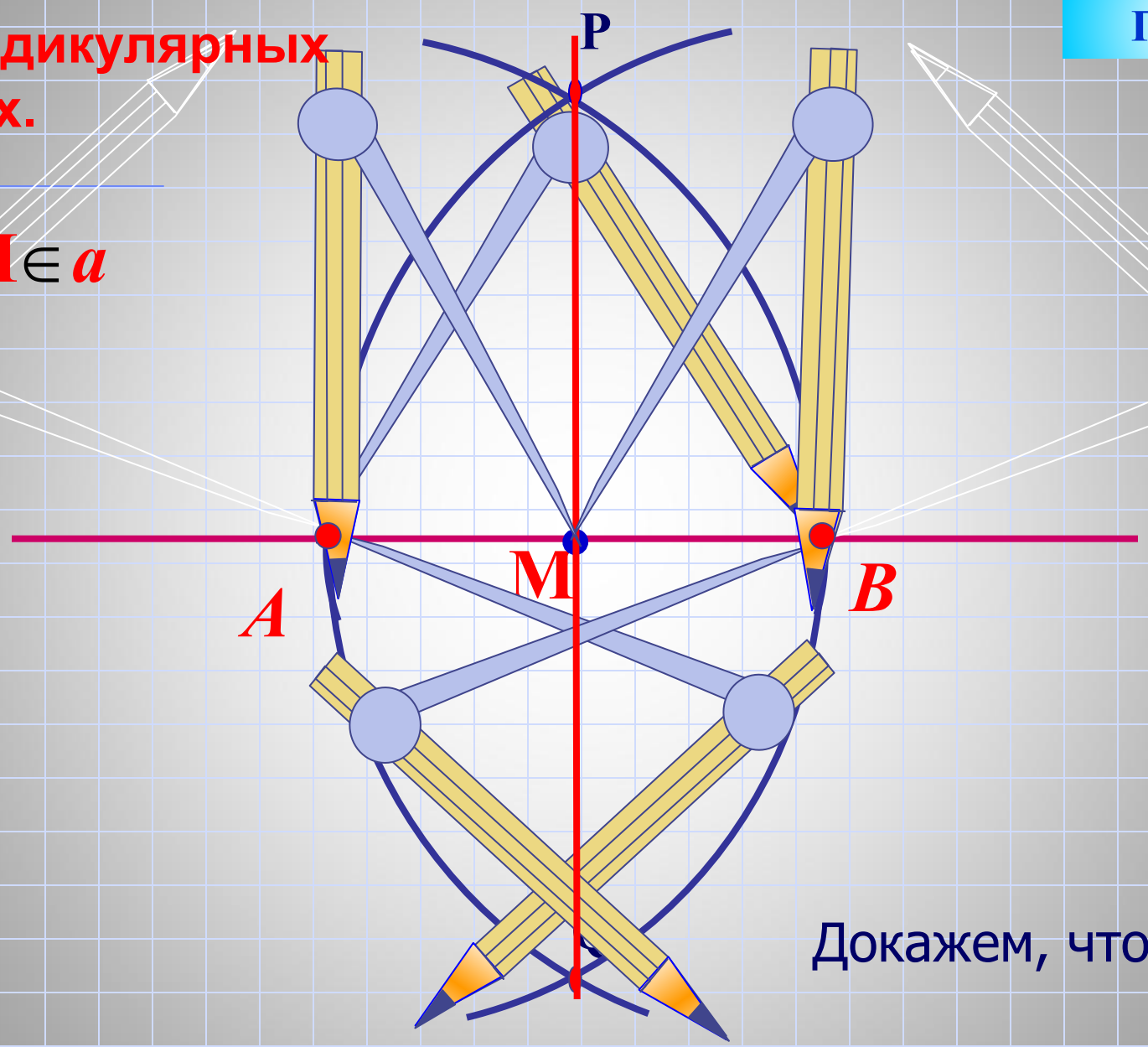

$M \in a$

Показ

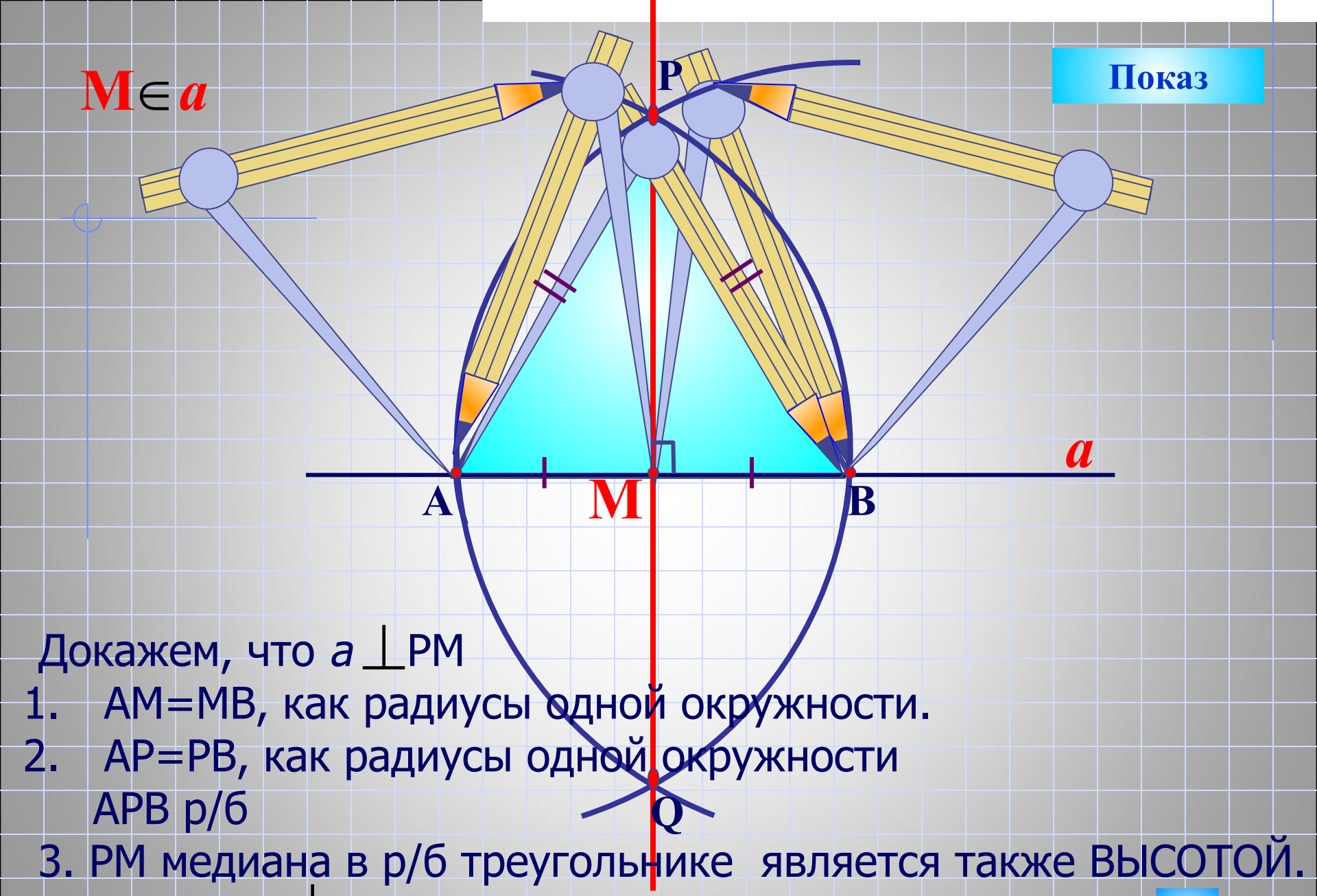

Докажем, что $a \perp PM$

Докажем, что $a \perp PM$

1. AM=MB, как радиусы одной окружности.
2. AP=PB, как радиусы одной окружности

   APB р/б

3. PM медиана в р/б треугольнике является также ВЫСОТОЙ.

   Значит, $a \perp PM$.

# Построение перпендикулярных прямых.

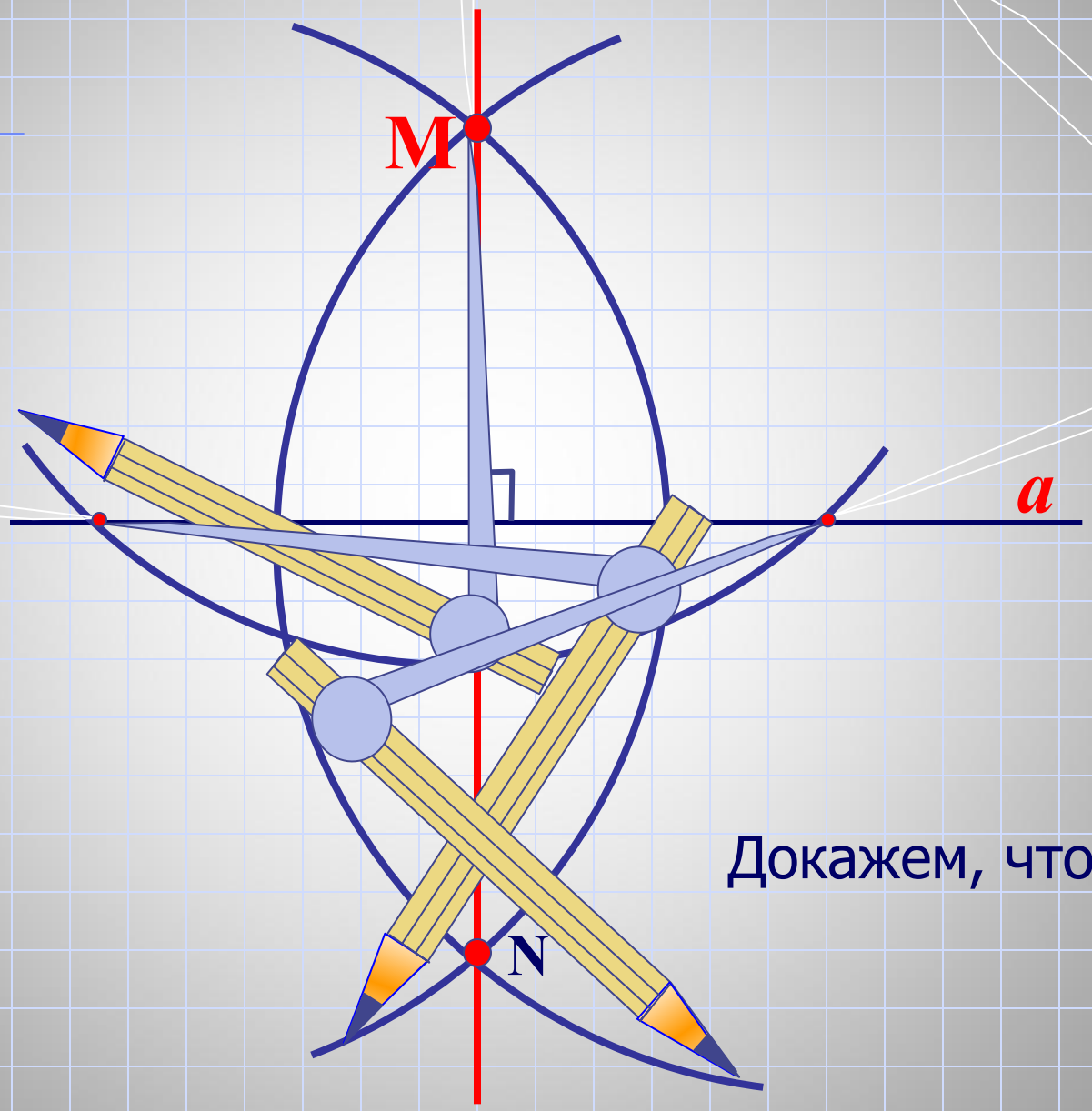

Показ

$M \notin a$

Докажем, что $a \perp MN$

Докажем, что $a \perp MN$

Показ

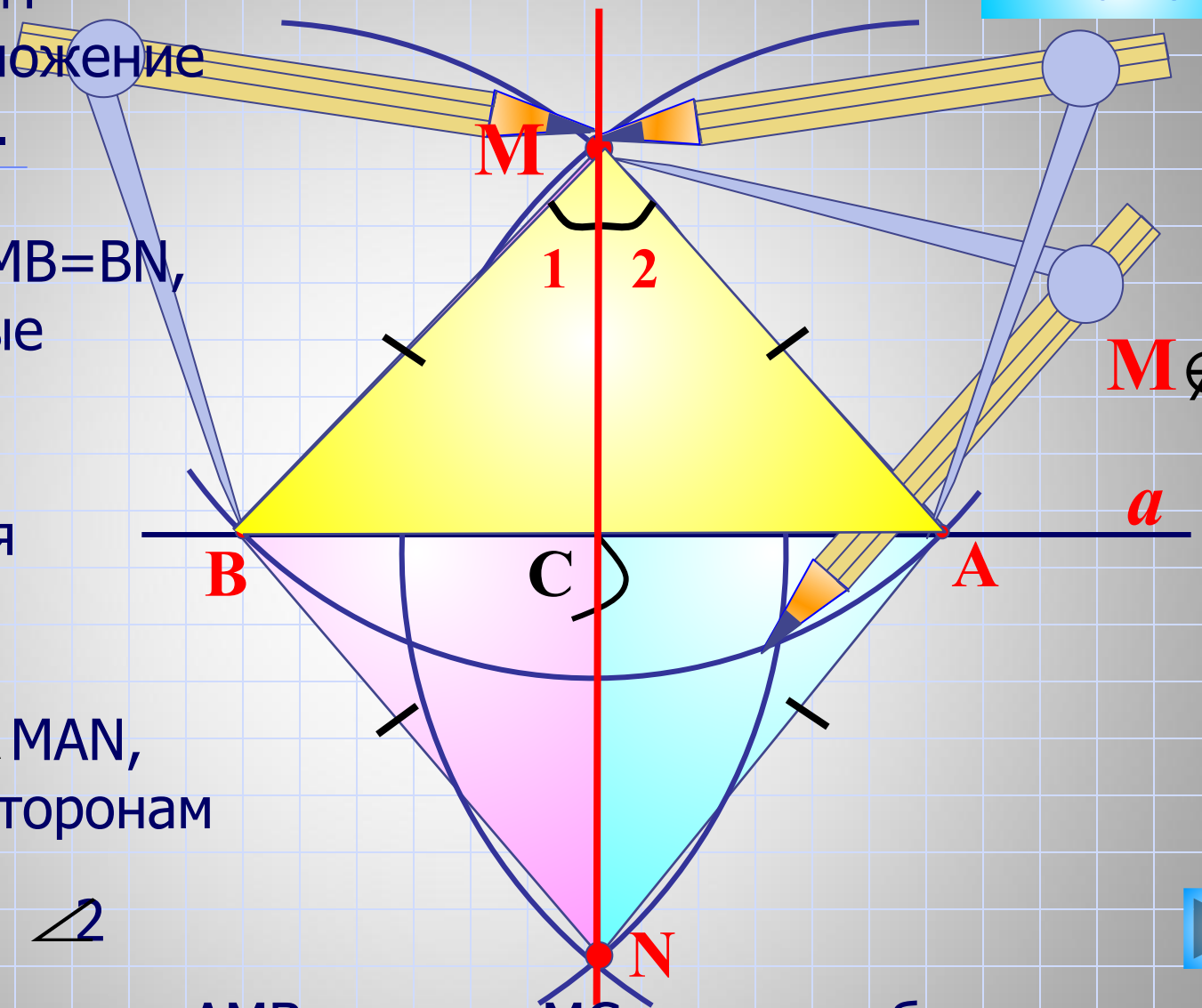

Посмотрим на расположение циркулей.

AM=AN=MB=BN, как равные радиусы.

MN-общая сторона.

$\Delta MBN = \Delta MAN$, по трем сторонам

$\angle 1 = \angle 2$

В р/б треугольнике AMB отрезок MC является биссектрисой, а значит, и высотой. Тогда, $a \perp MN$.

# Построение середины отрезка

Показ

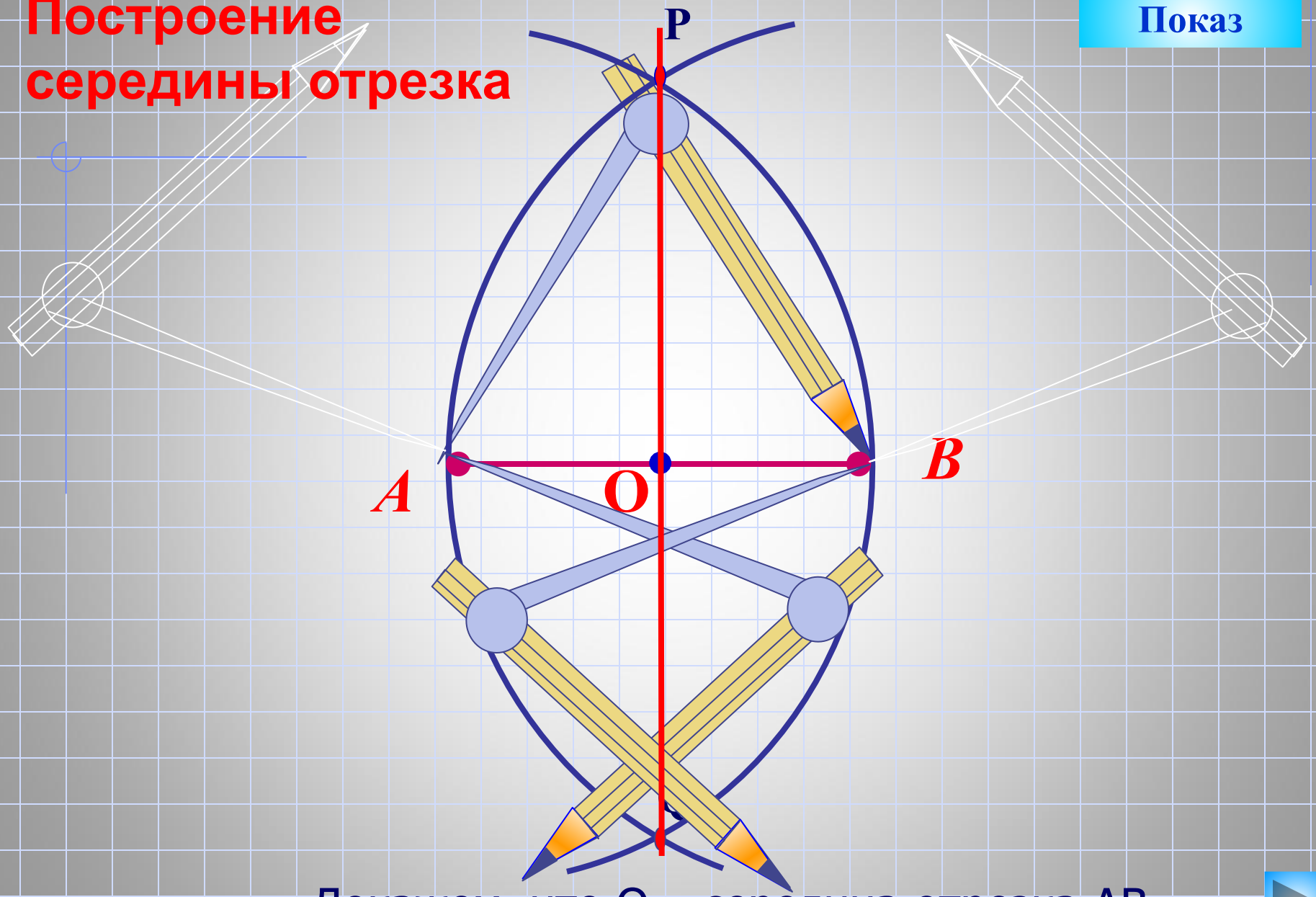


Докажем, что О – середина отрезка АВ.

Докажем, что О – середина отрезка АВ.

Показ

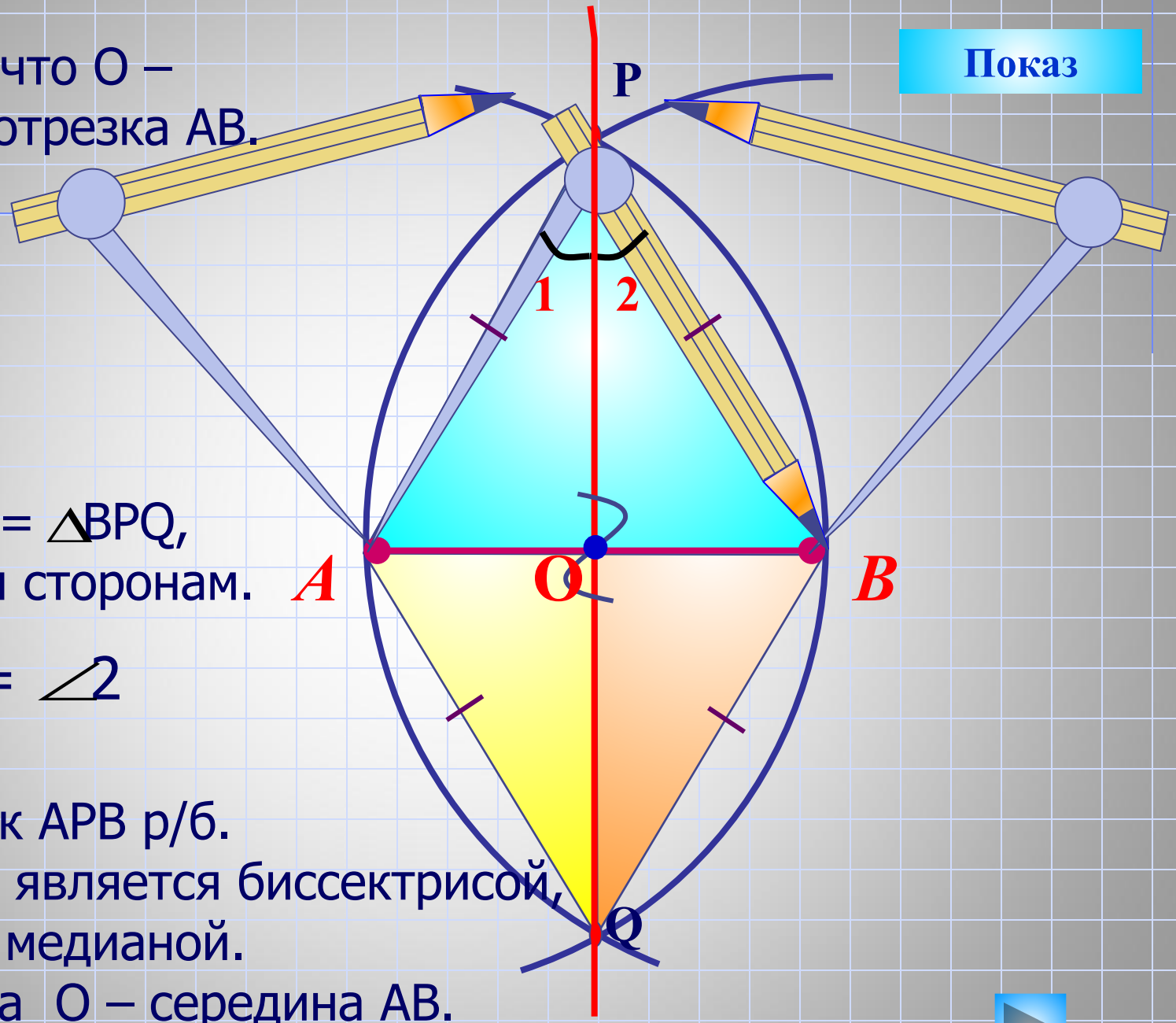


$\Delta APQ = \Delta BPQ$,
по трем сторонам.

$\angle 1 = \angle 2$

Треугольник АРВ р/б.
Отрезок РО является биссектрисой,
а значит, и медианой.
Тогда, точка О – середина АВ.

# Построение треугольника по двум сторонам и углу между ними.

Показ

Дано:

Отрезки $P_1Q_1$ и $P_2Q_2$

1. Построим луч *a*.
2. Отложим отрезок AB, равный $P_1Q_1$.
3. Построим угол, равный данному.
4. Отложим отрезок AC, равный $P_2Q_2$.

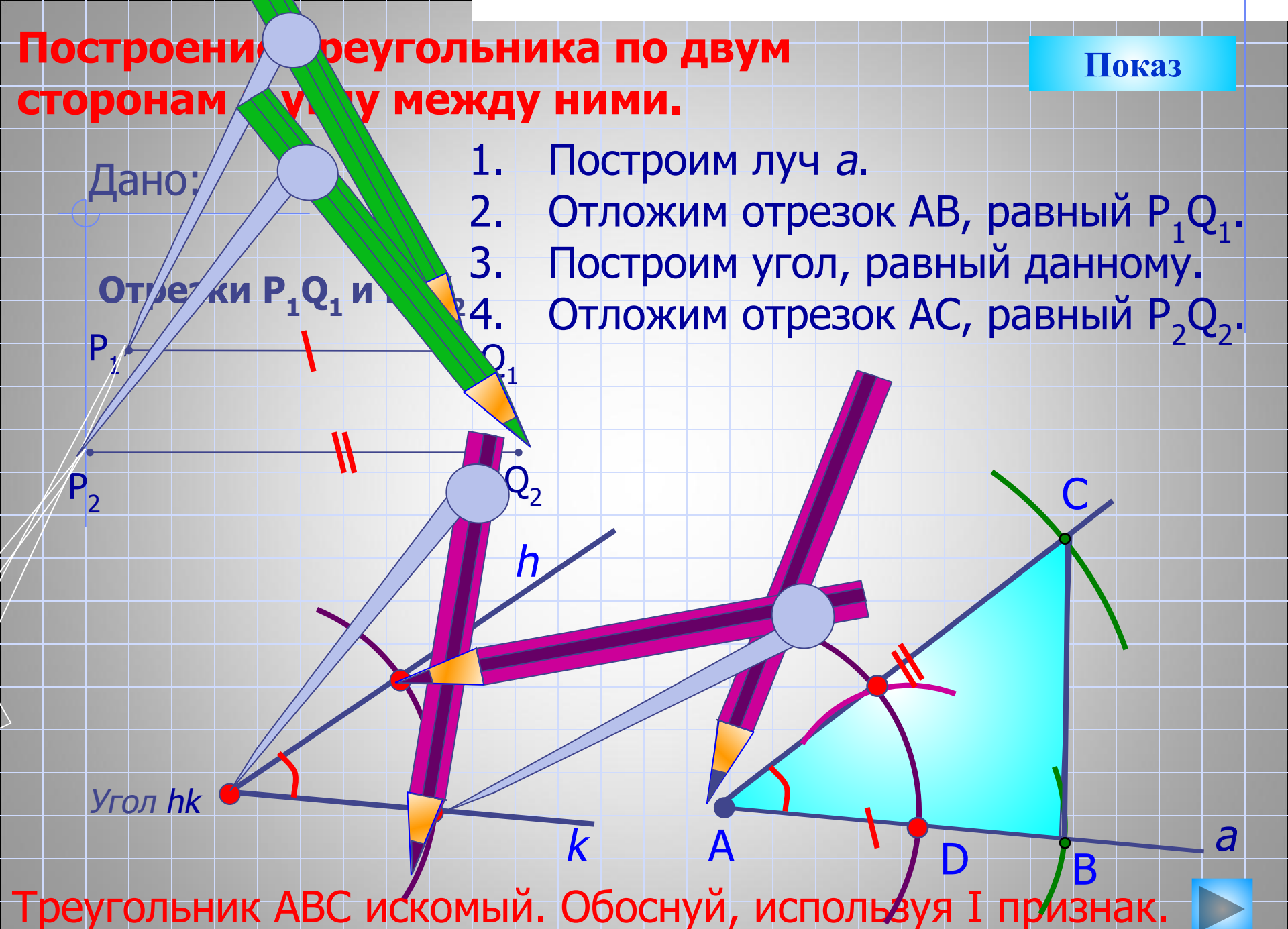


Треугольник ABC искомый. Обоснуй, используя I признак.

# Построение треугольника по стороне и двум прилежащим к ней углам.

Показ

Дано:

1. Построим луч *a*.
2. Отложим отрезок АВ, равный $P_1Q_1$.
3. Построим угол, равный данному $h_1k_1$.
4. Построим угол, равный $h_2k_2$ .

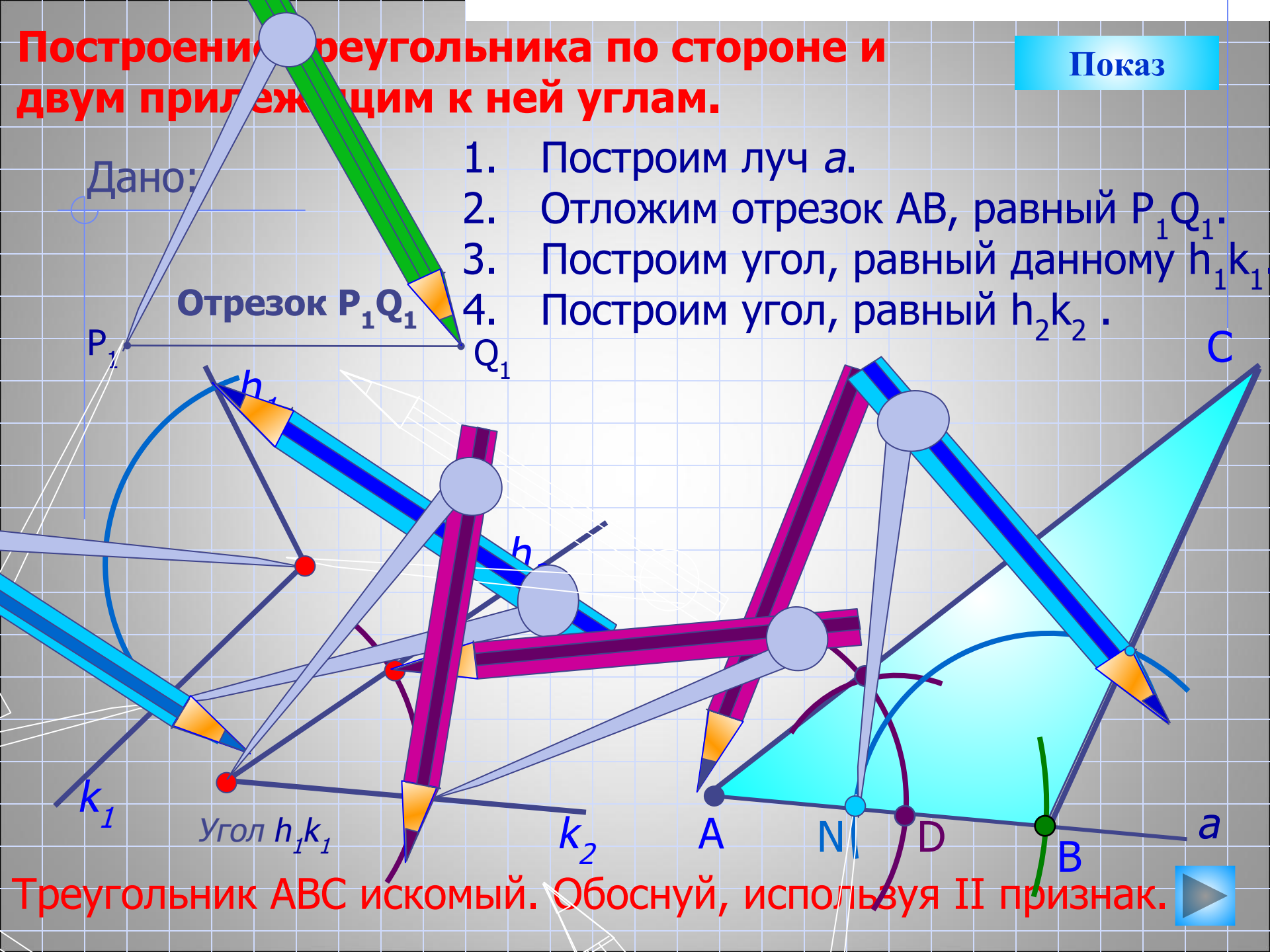


Треугольник АВС искомый. Обоснуй, используя II признак.

# Построение треугольника по трем сторонам.

Показ

Дано:

отрезки $P_1Q_1$, $P_2Q_2$, $P_3Q_3$

1. Построим луч *a*.
2. Отложим отрезок AB, равный $P_1Q_1$.
3. Построим дугу с центром в т. A и радиусом $P_2Q_2$.
4. Построим дугу с центром в т.B и радиусом $P_3Q_3$.

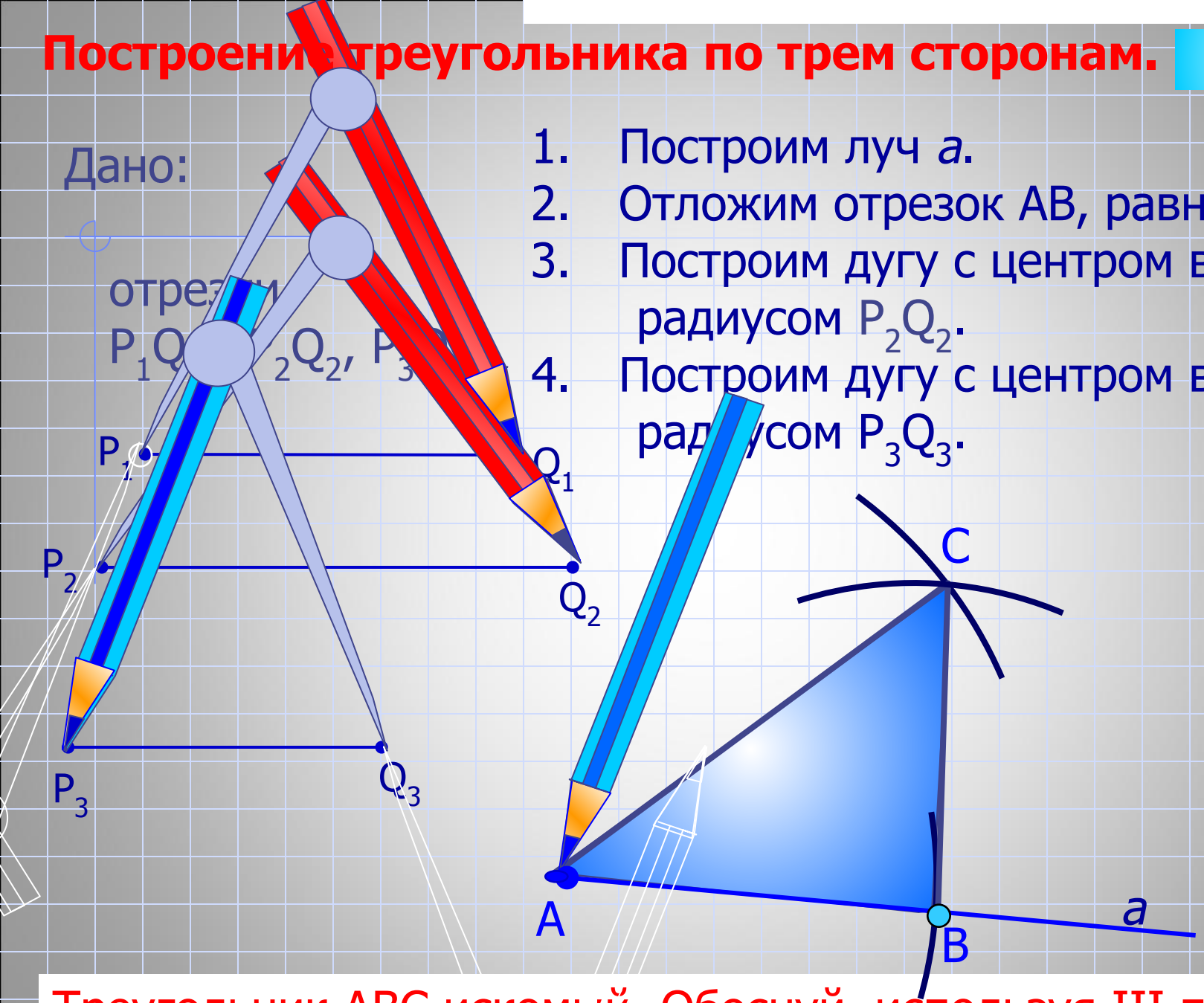


Треугольник ABC искомый. Обоснуй, используя III признак.

# Методы решения задач на построение

1. Метод анализа.
2. Метод подобия.
3. Метод геометрических мест.

# НЕРАЗРЕШИМЫЕ ЗАДАЧИ

- *Квадратура круга* - построение квадрата , равновеликого данному кругу с помощью циркуля и линейки

# НЕРАЗРЕШИМЫЕ ЗАДАЧИ

- *ТРИСЕКЦИЯ УГЛА* – деление данного угла на три равных части с помощью циркуля и линейки.

# НЕРАЗРЕШИМЫЕ ЗАДАЧИ

- *УДВОЕНИЕ КУБА – построение ребра куба , объем которого вдвое больше объема данного куба,*

*с помощью циркуля и линейки.*

# СПАСИБО ЗА ВНИМАНИЕ!

## ДО ВСТРЕЧИ В БУДУЩЕМ УЧЕБНОМ ГОДУ!