Задачи в стихах
Часть 1

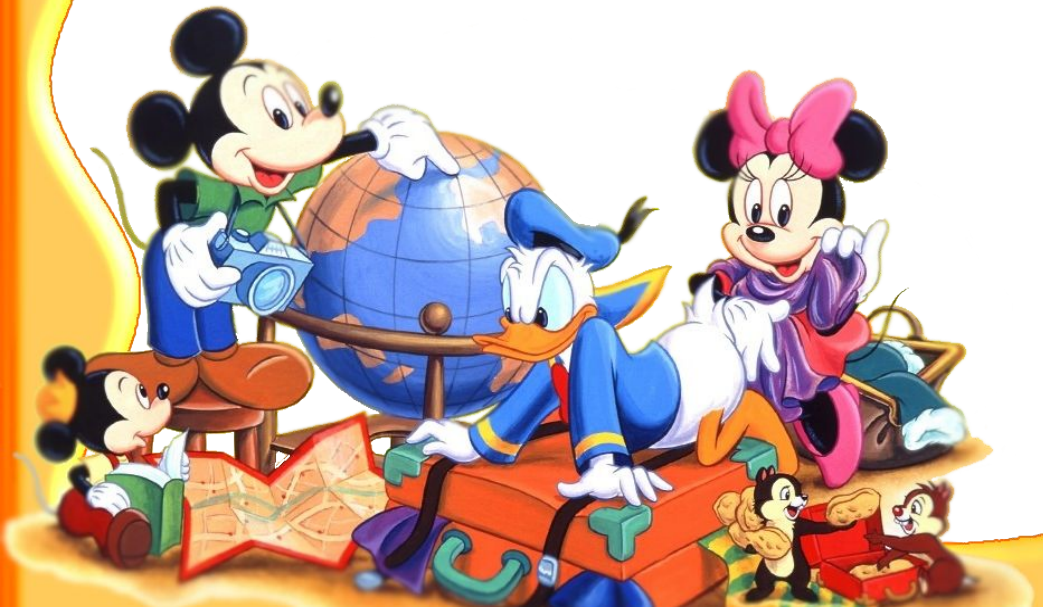

ОДИН

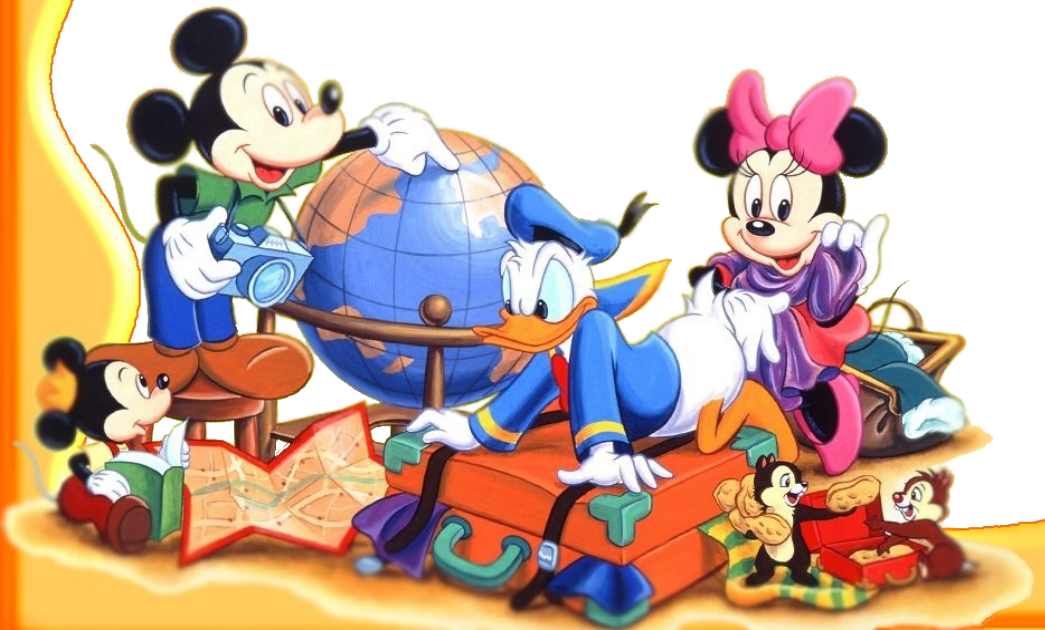

Сколько бубликов в мешок положил ты, Петушок? - Два, но дедушке дадим, и останется...

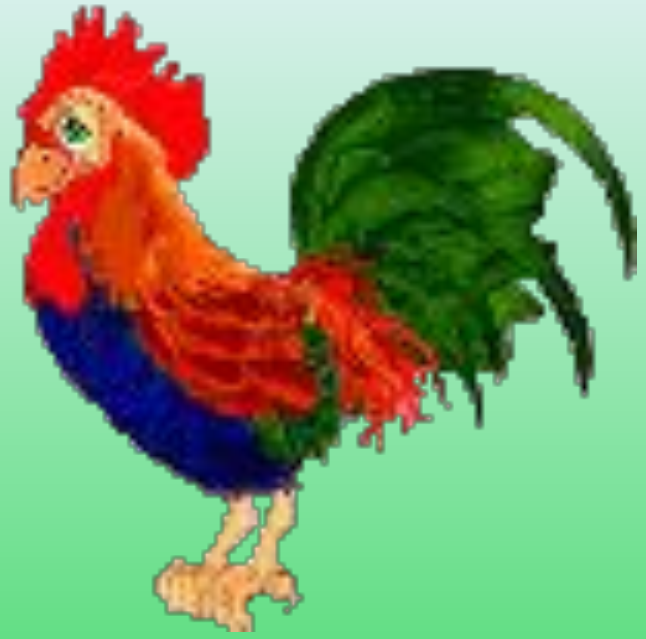

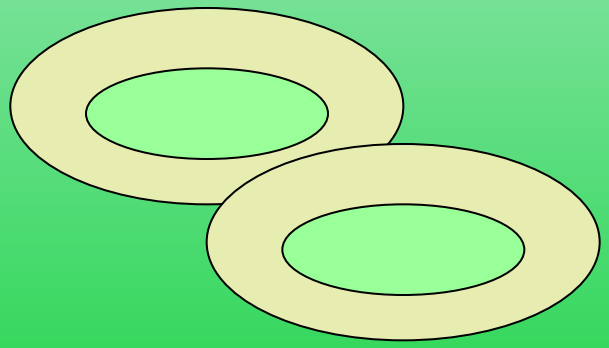

$2 - 1 = 1$

ДІВА

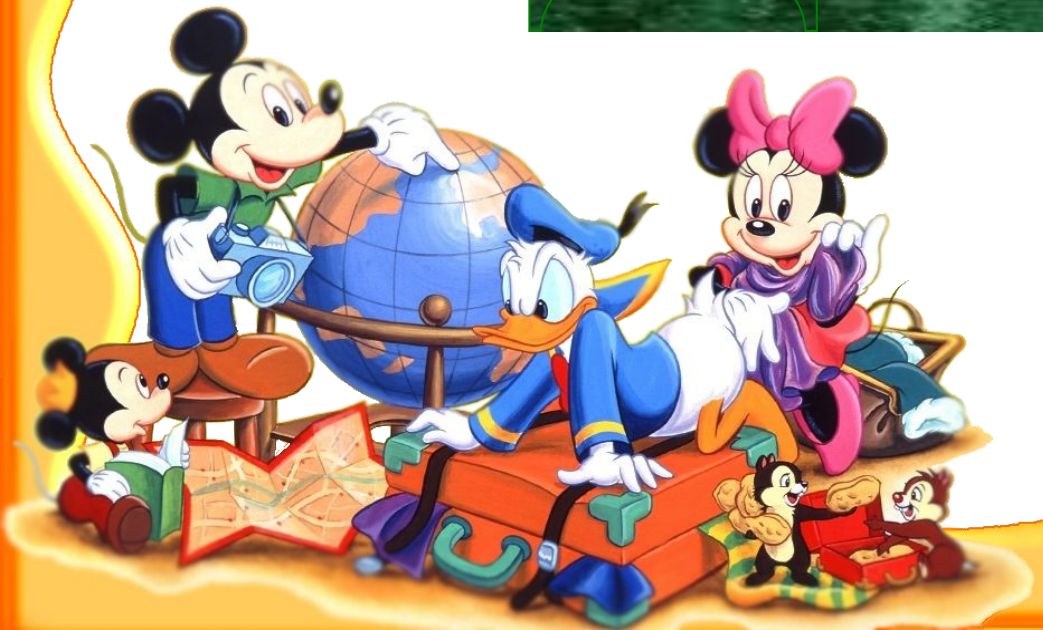

На крыльце сидит щенок, греет свой пушистый бок. Прибежал еще один и уселся рядом с ним. Сколько стало всех щенят, мы, что на крыльце сидят?

$1 + 1 = 2$

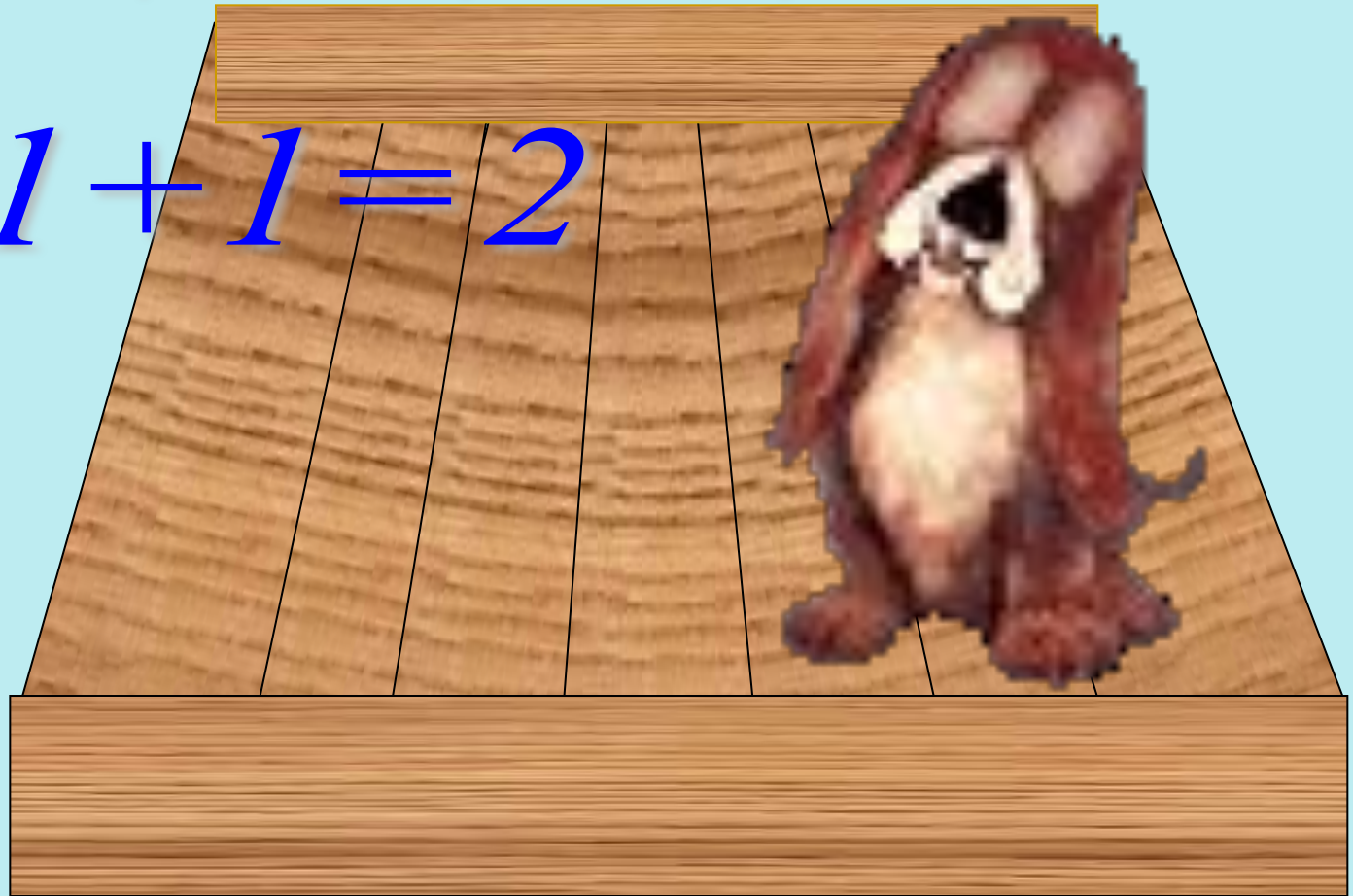

Утка морковку в корзинке несла. Этой покупкой довольна была. Если морковку еще ей купить, сколько их будет? Ты можешь сосчитать?

$$1 + 1 = 2$$

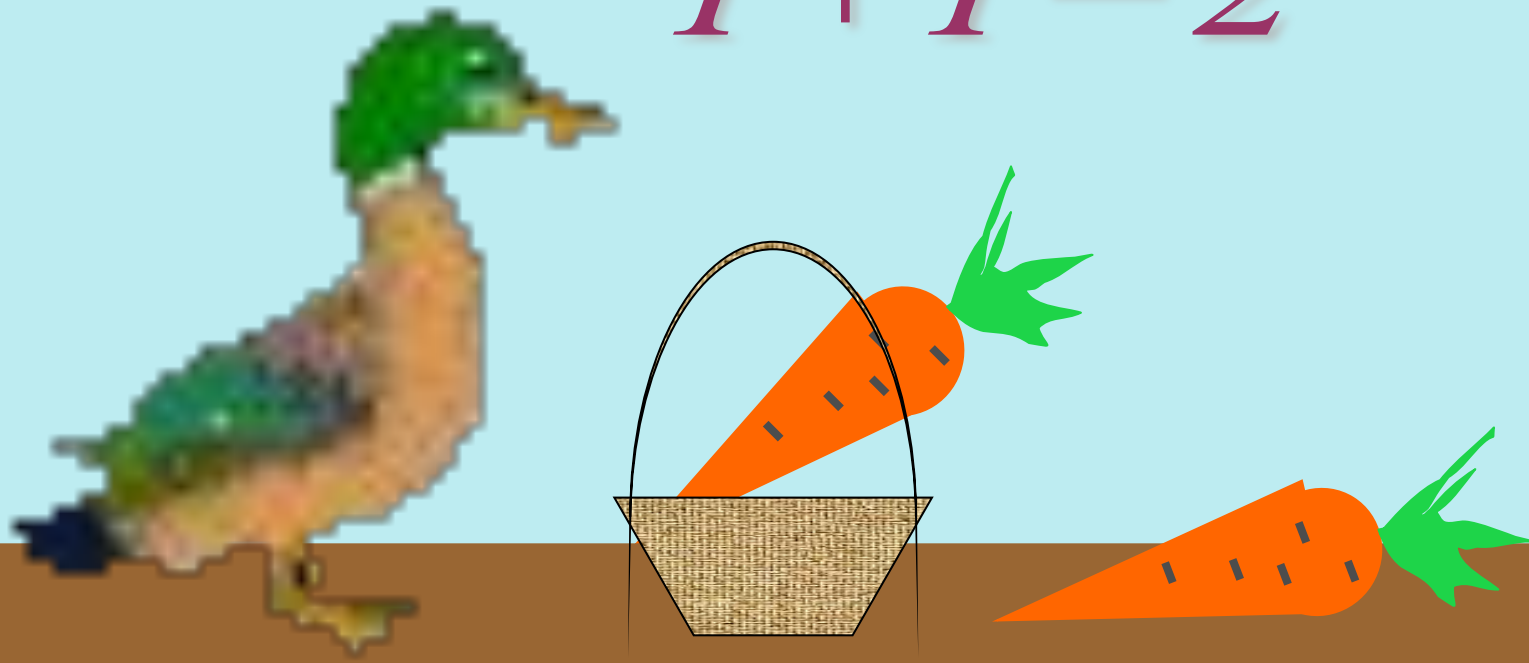

Потеряла Золушка башмачок. Принесла с призёнка - и молчок. Стали ей потерянный примерять. Сколько же у Золушки их опять?

$$1+1=2$$

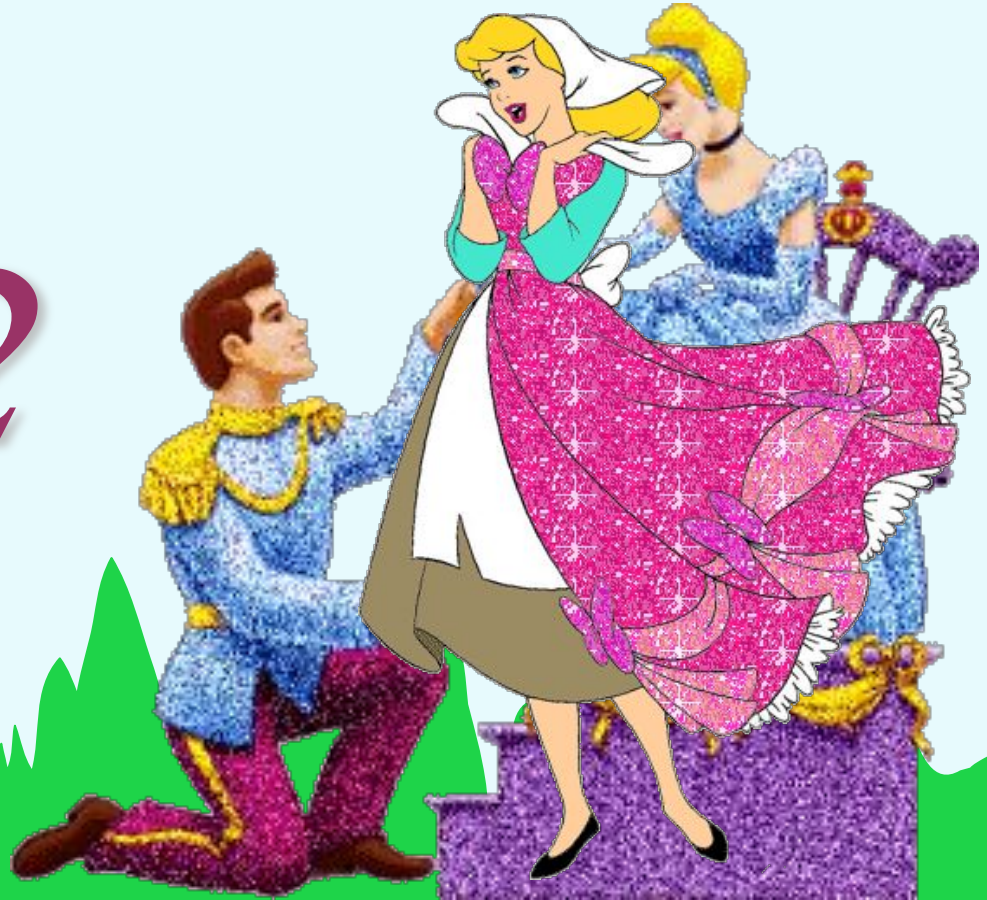

Кум и кума не прилонсат ума, Сколько тарелок нужно подать, Чтоб каждому щи Из отдельной хлебать?

$$1+1=2$$

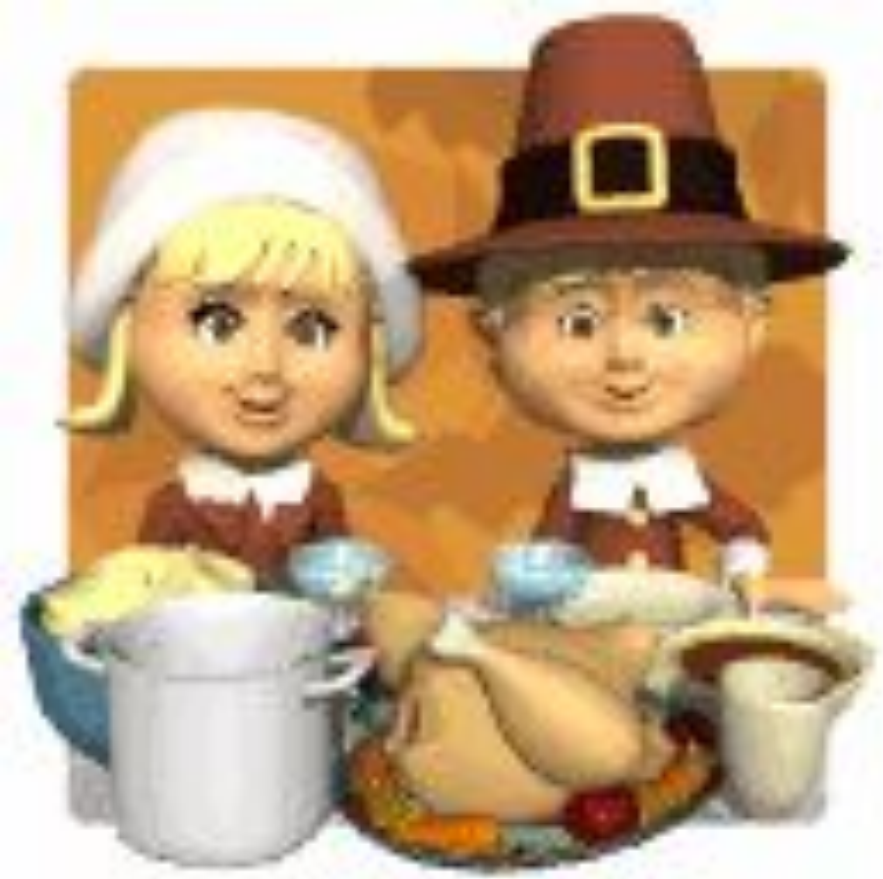

Карандаш один у Миши, Карандаш один у Гриши. Сколько же карандашей У обоих малышей?

$$1 + 1 = 2$$

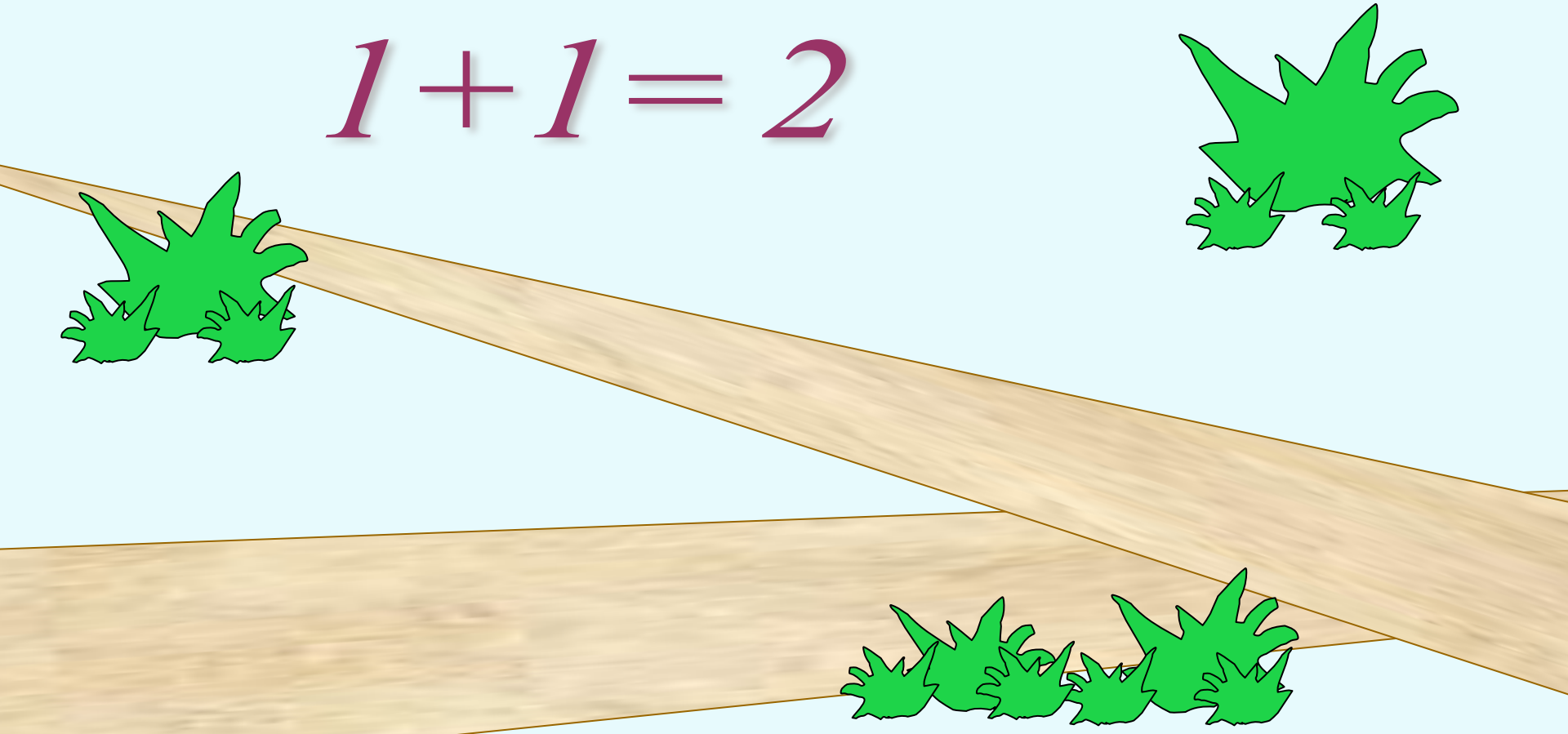

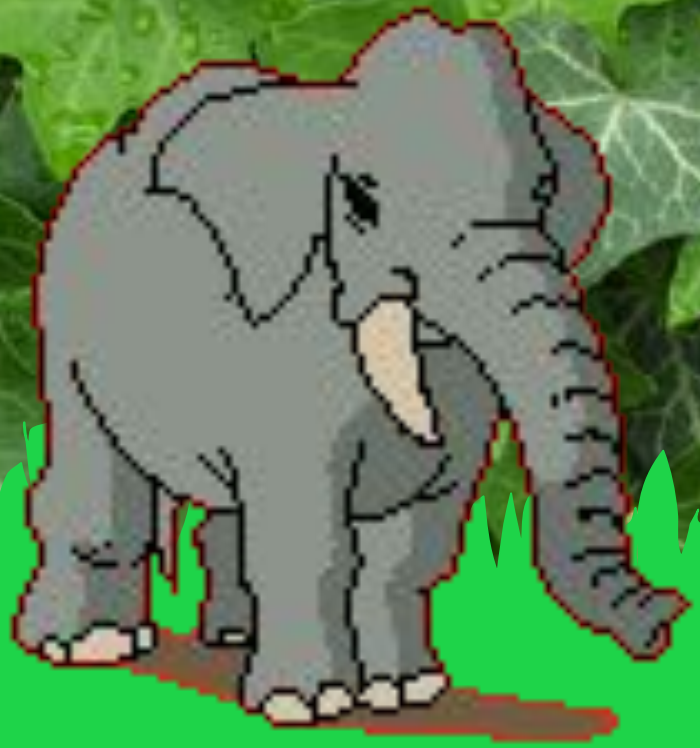

Гуляет в джунглях старый слон, И одинок, и грустен он. Но подошел к нему сынок, И больше слон не одинок

$$1 + 1 = 2$$

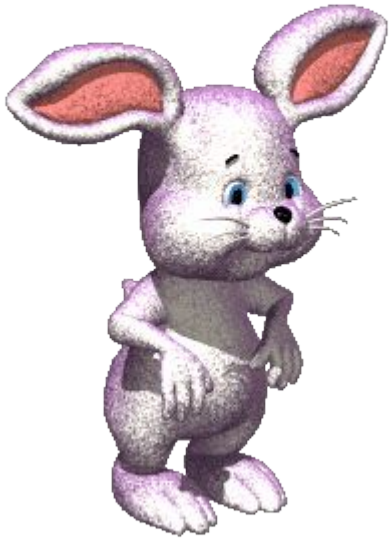

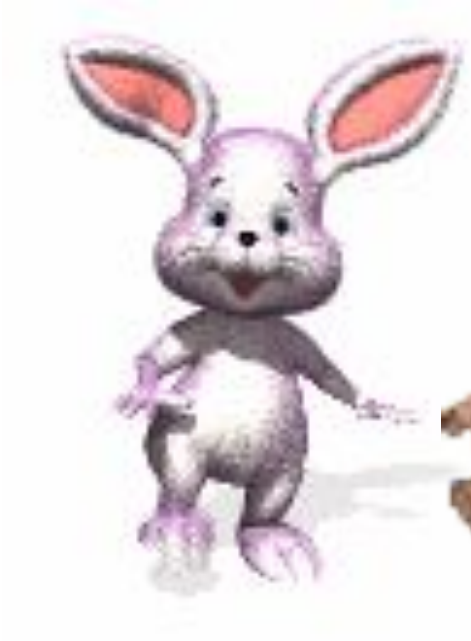

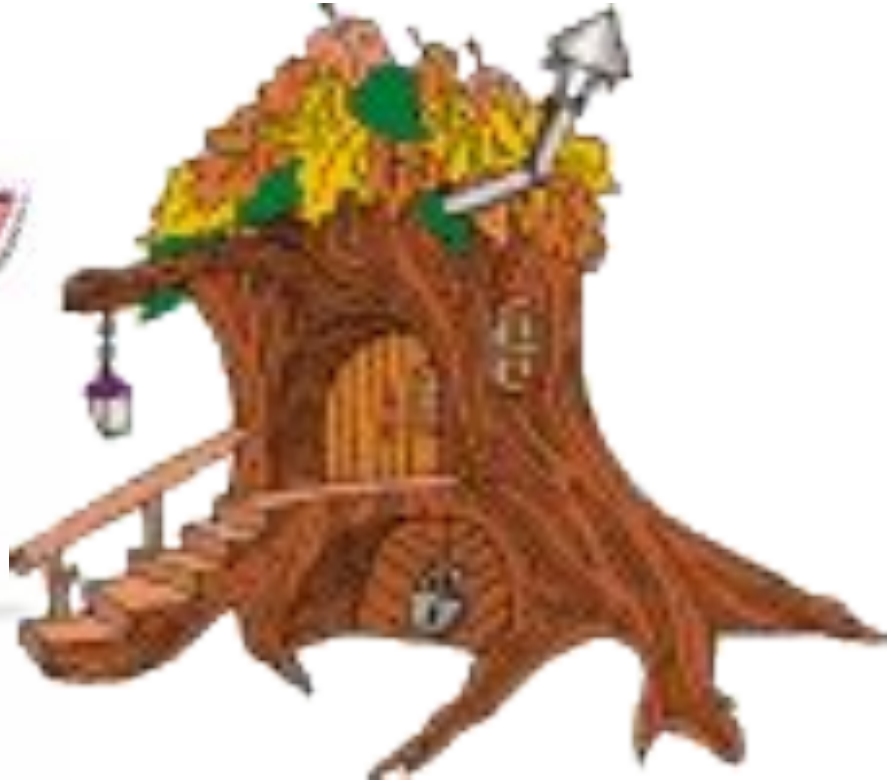

У домика утром два зайца сидели. И дружно веселую песенку пели. Один убежал, а второй вслед глядит. Сколько у домика зайцев сидит?

$$2 - 1 = 1$$

ТРИ

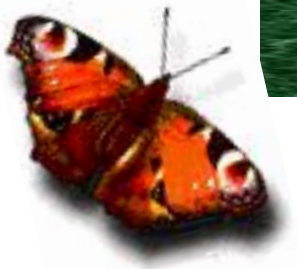

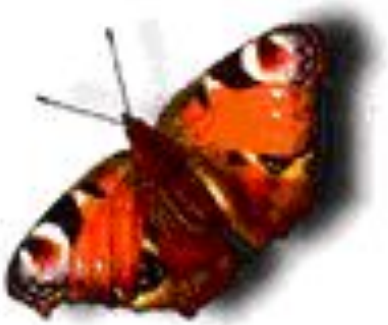

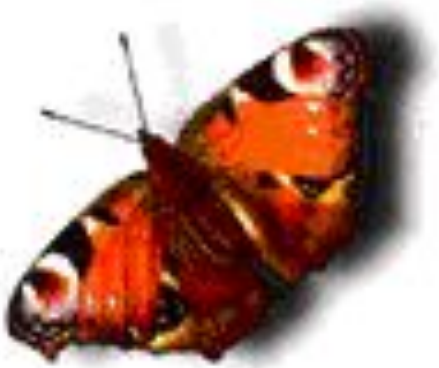

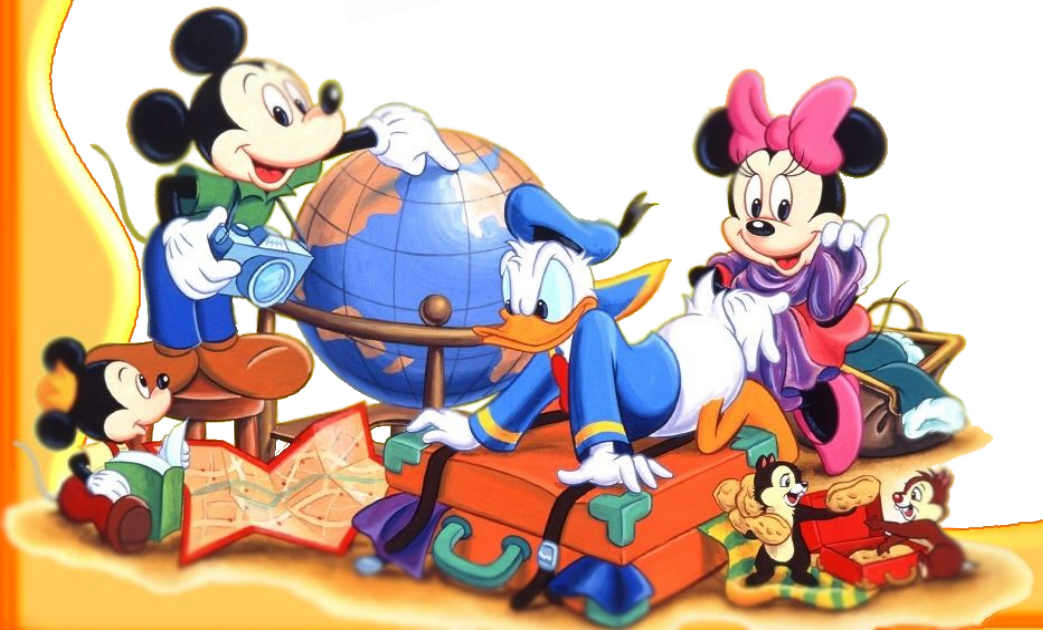

Ежик по саду шел. Вдруг он грибы нашел. Два подосиновика, один – у березы. Сколько всего грибов ежик нашел?

$$2+1=3$$

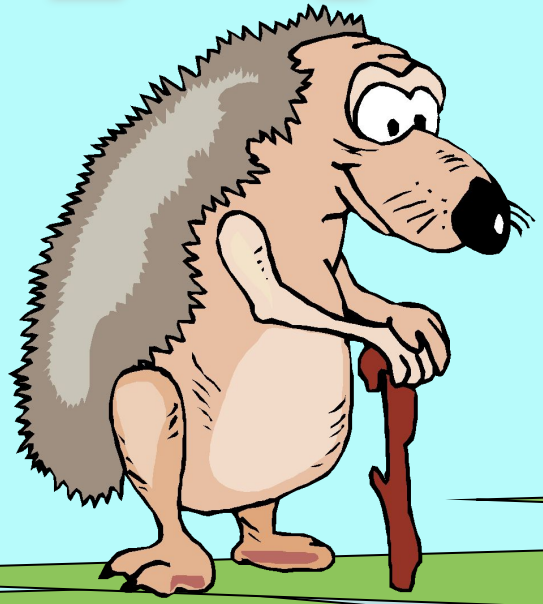

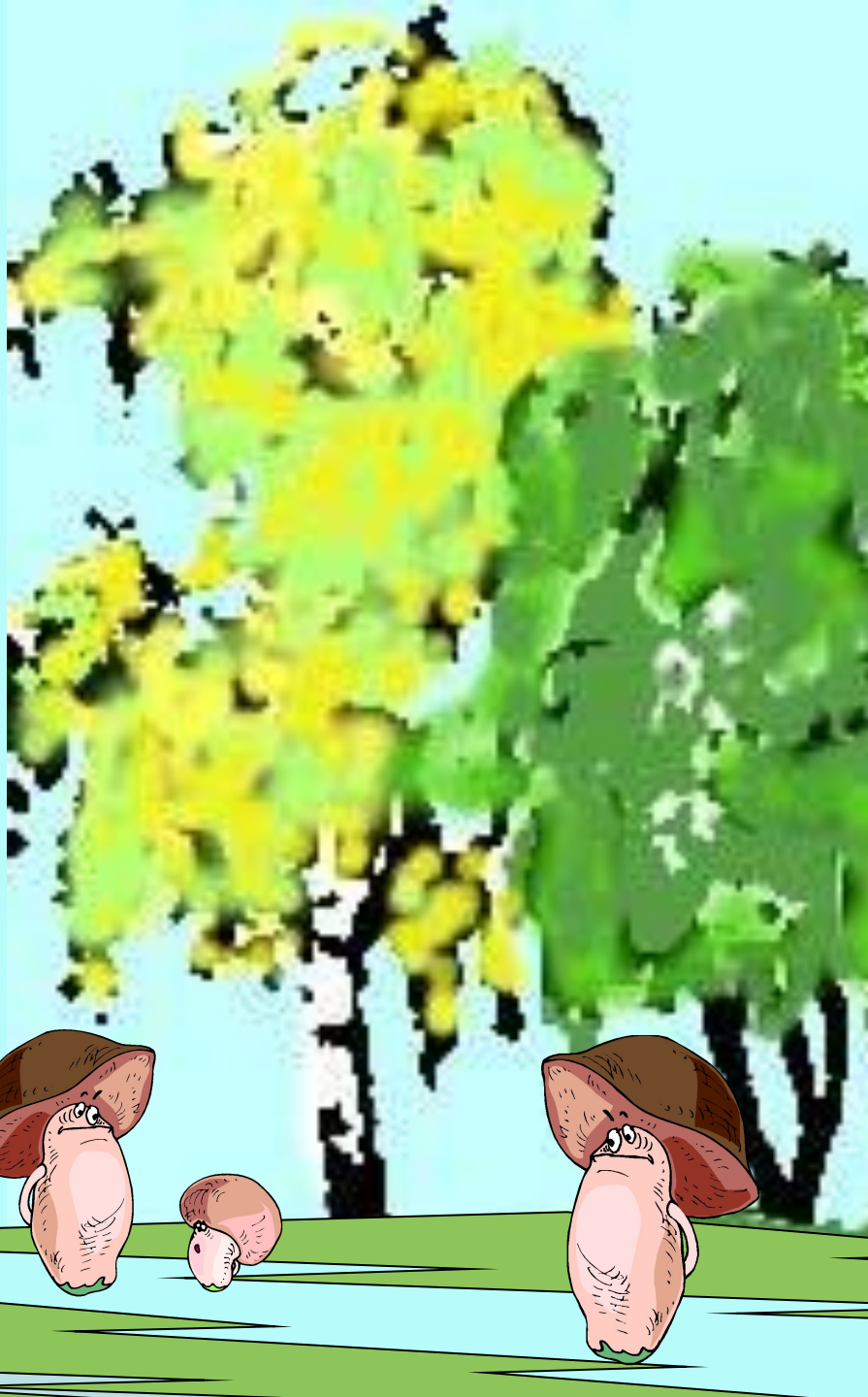

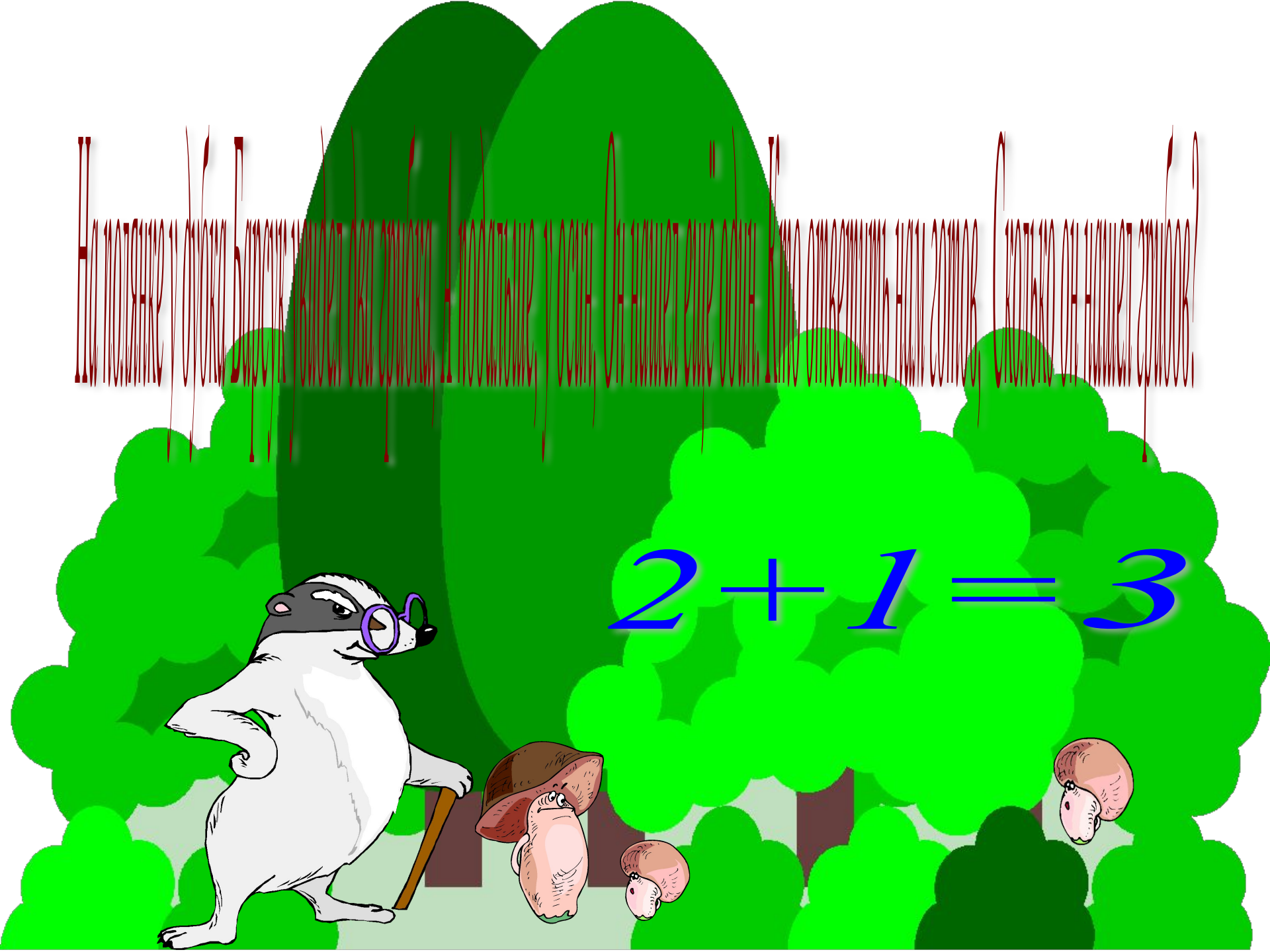

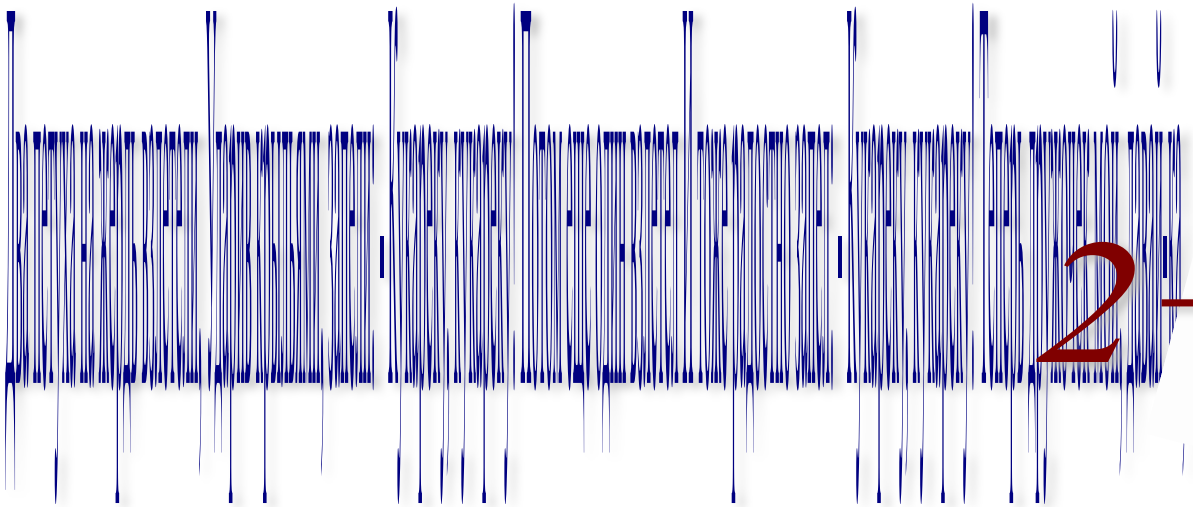

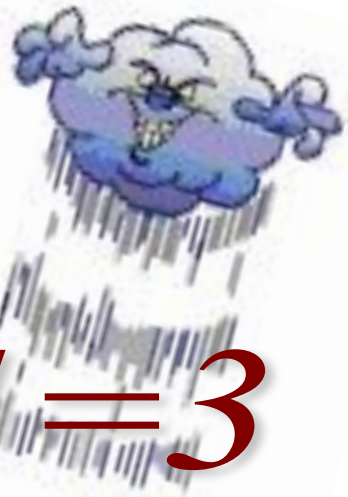

На полянке у опушки Барсук нашел два грибка. А подмышкой у него был еще один. Кто отгадает, сколько грибов Барсук нашел?

$$2+1=3$$

$2+1=3$

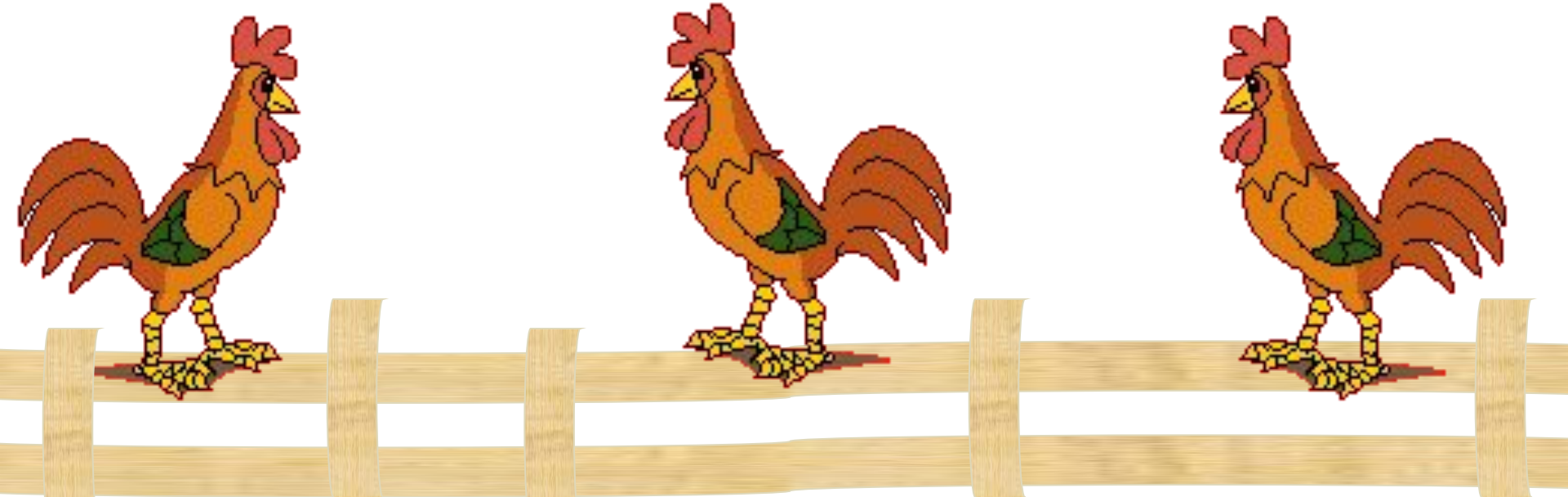

Всех петухов пересчитай-ка!

Принесла слону обезьяна два банана. Вот обрадовался подарком великан. Был один банан у него, посмотрите. Теперь сколько стало всего, подскажите.

$$2+1=3$$

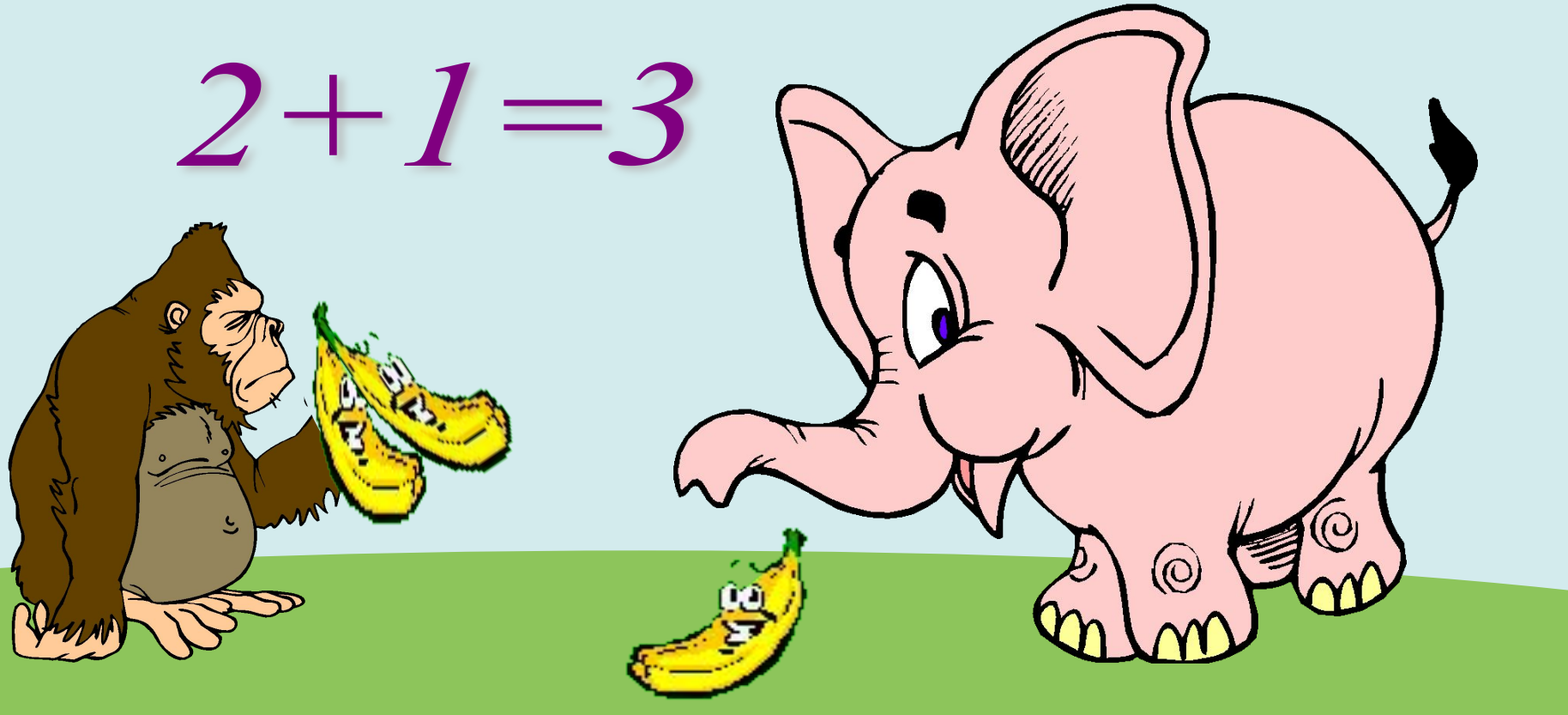

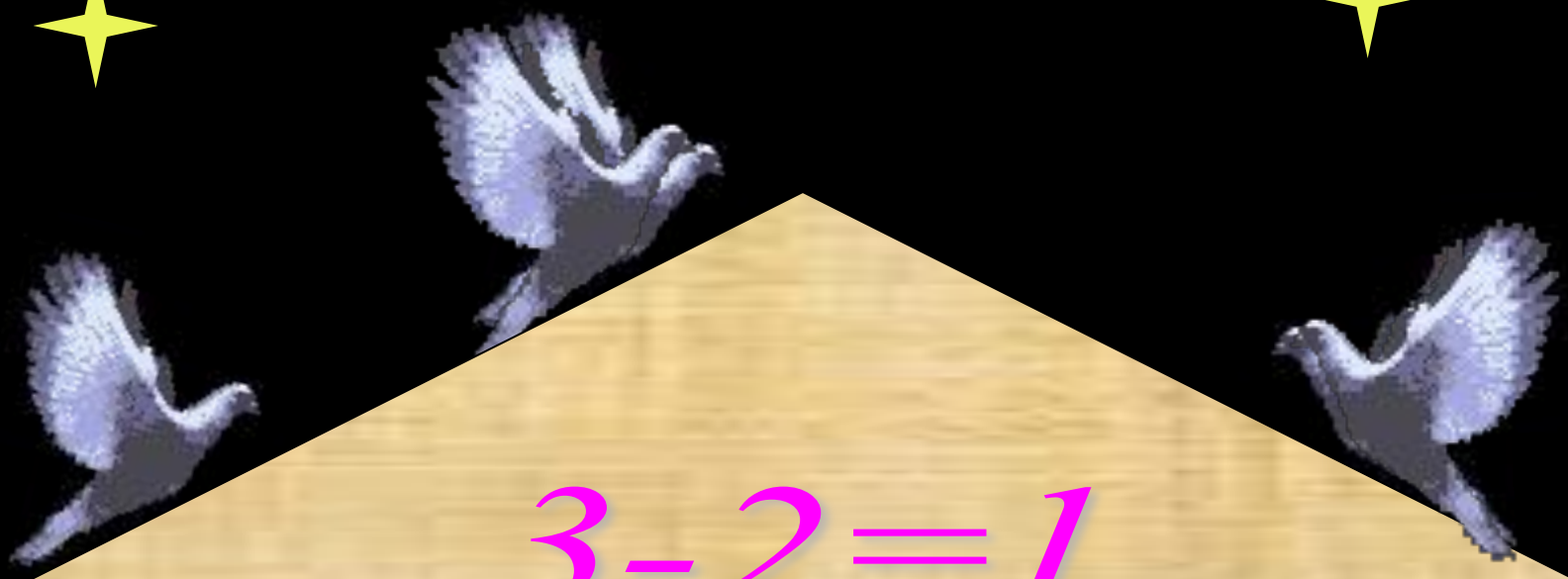

Три голубя белых на крыше сидели. Два голубя быстро полетели. Ну-ка, скажите мне поскорей, Сколько осталось сидеть голубей?

$3-2=1$

Три яблока из сада ежик принёс. Самое румяное белке подарил. С радостью подарок получила белка. Сосчитайте яблоки у ежа в гостях.

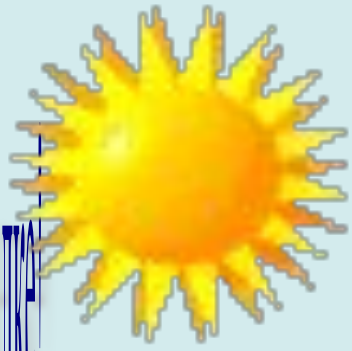

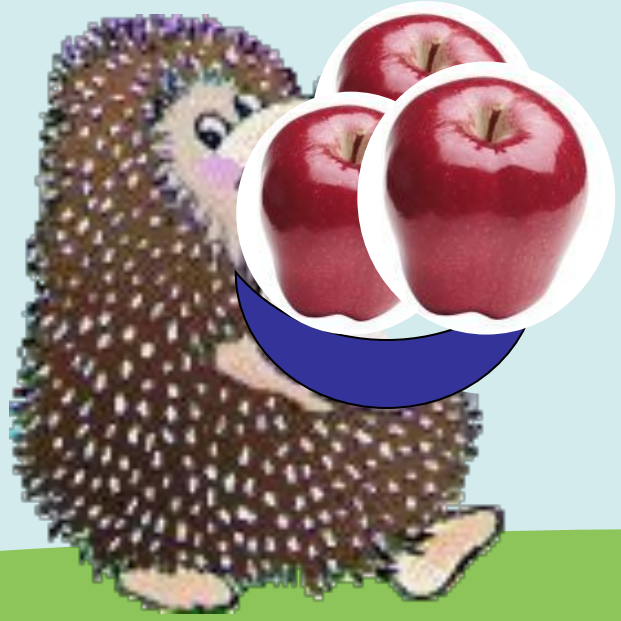

$$3-1=2$$

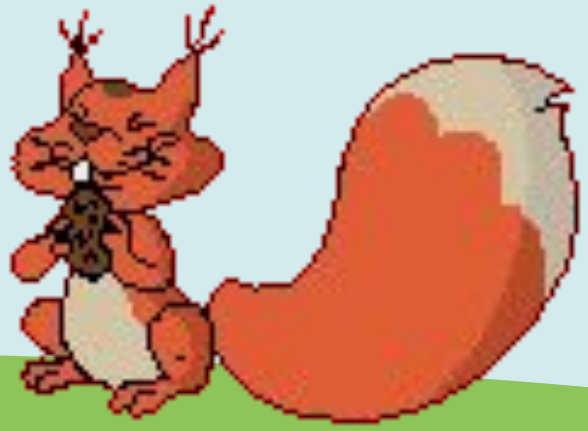

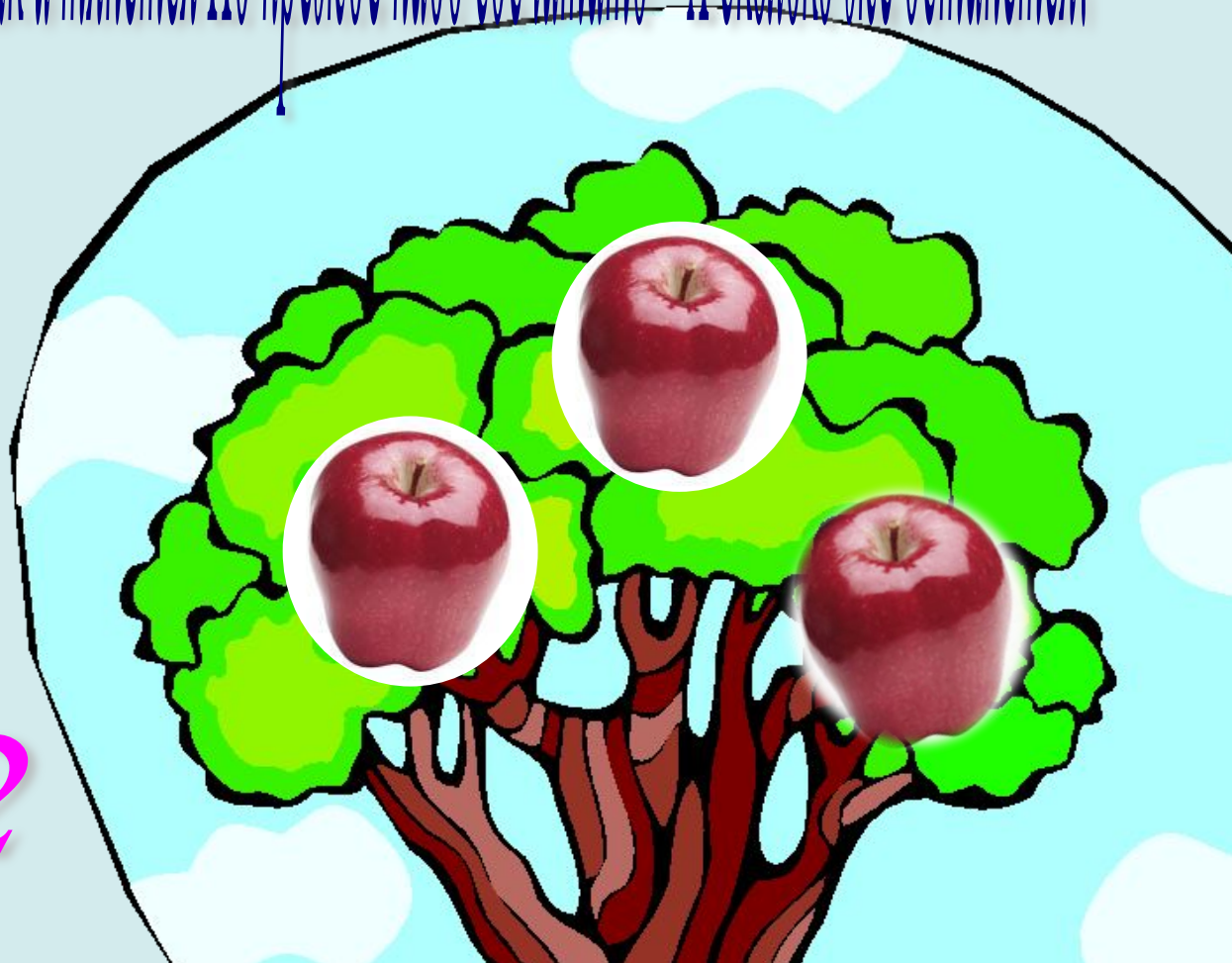

Три яблока. Одно сорвать ручонка так и тянется Но прежде надо сосчитать - А сколько же останется?

$3 - 1 = 2$

У кошки трое котят. Она лакомится молоком. В блюдцах два сладких куска пропала один. Вопрос сильных из-под лавки серо-полосатый кошка. Он подошел к котятам на лапах и сбежал из блюдца.

Скажите-ка, ребятки, сколько котят в корзине сидят?

3-1=2

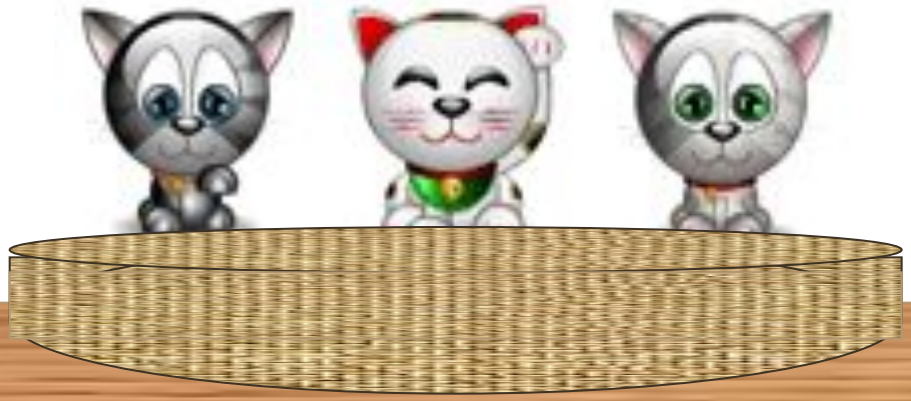

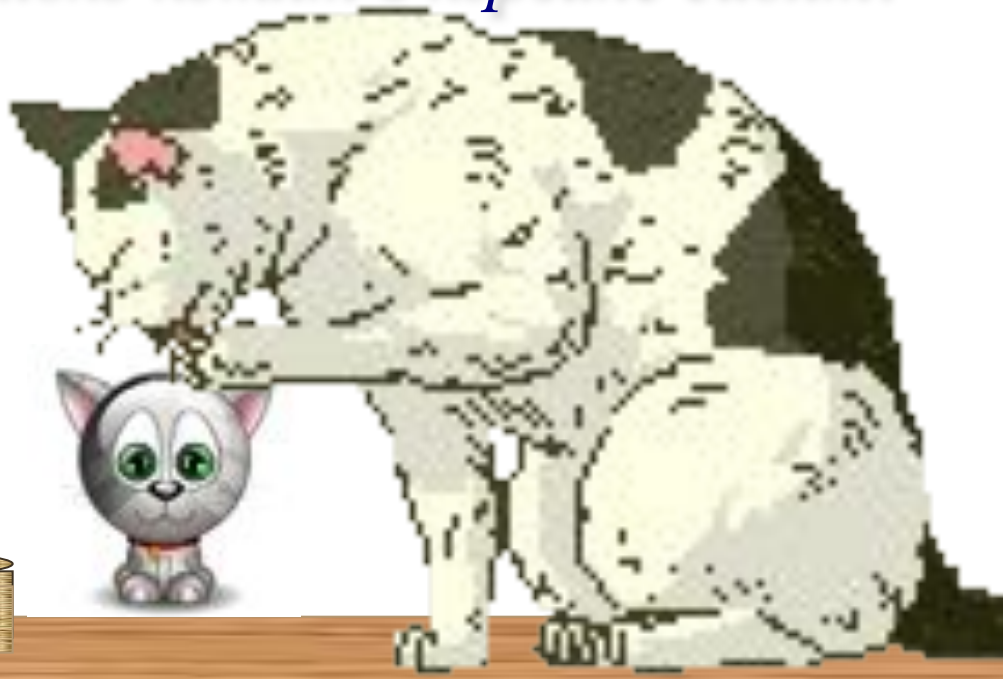

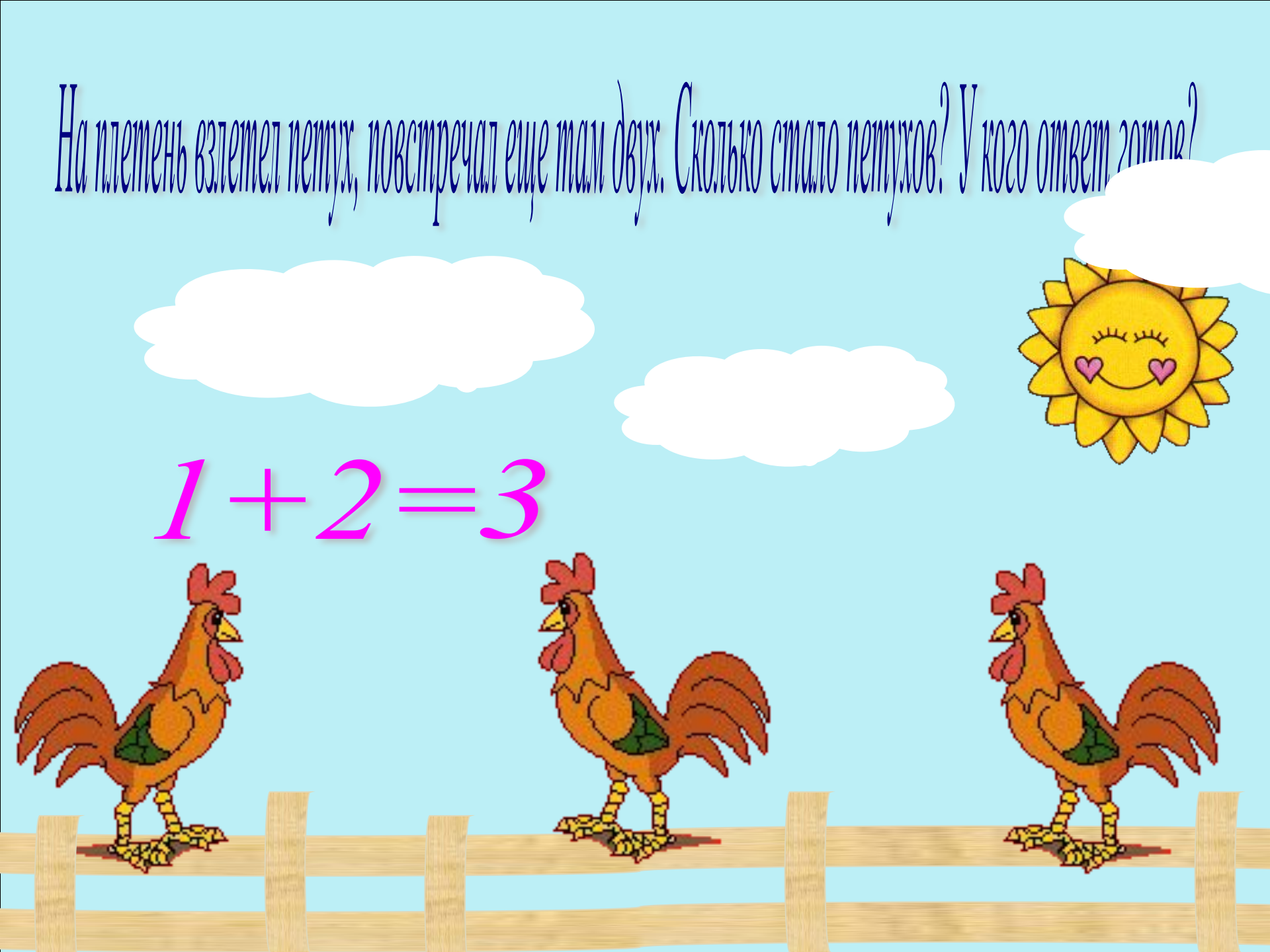

На плетень взлетел петух, повстречал еще там двух. Сколько стало петухов? У кого ответ готов?

$1+2=3$

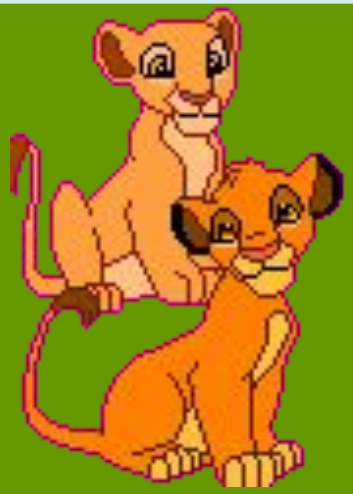

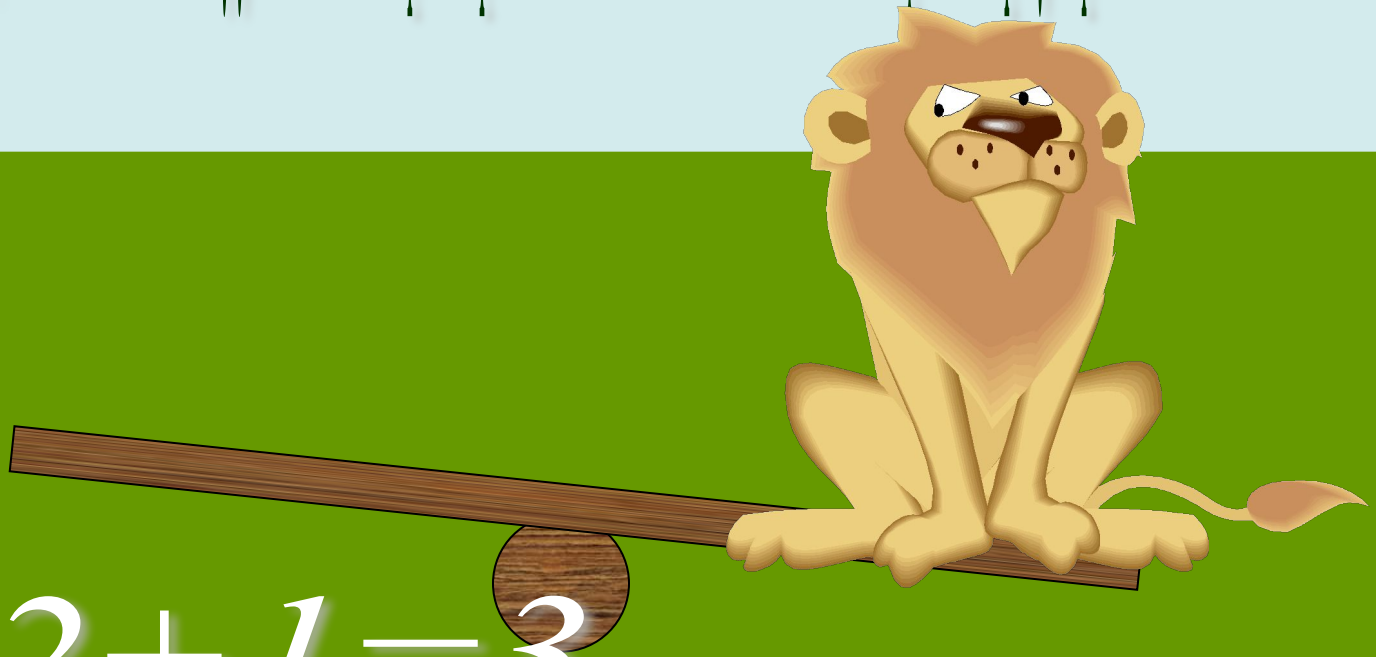

На качели три котенка в середине сели. Два котенка с краев, посередине один. Сколько всего котят качается?

$$2+1=3$$

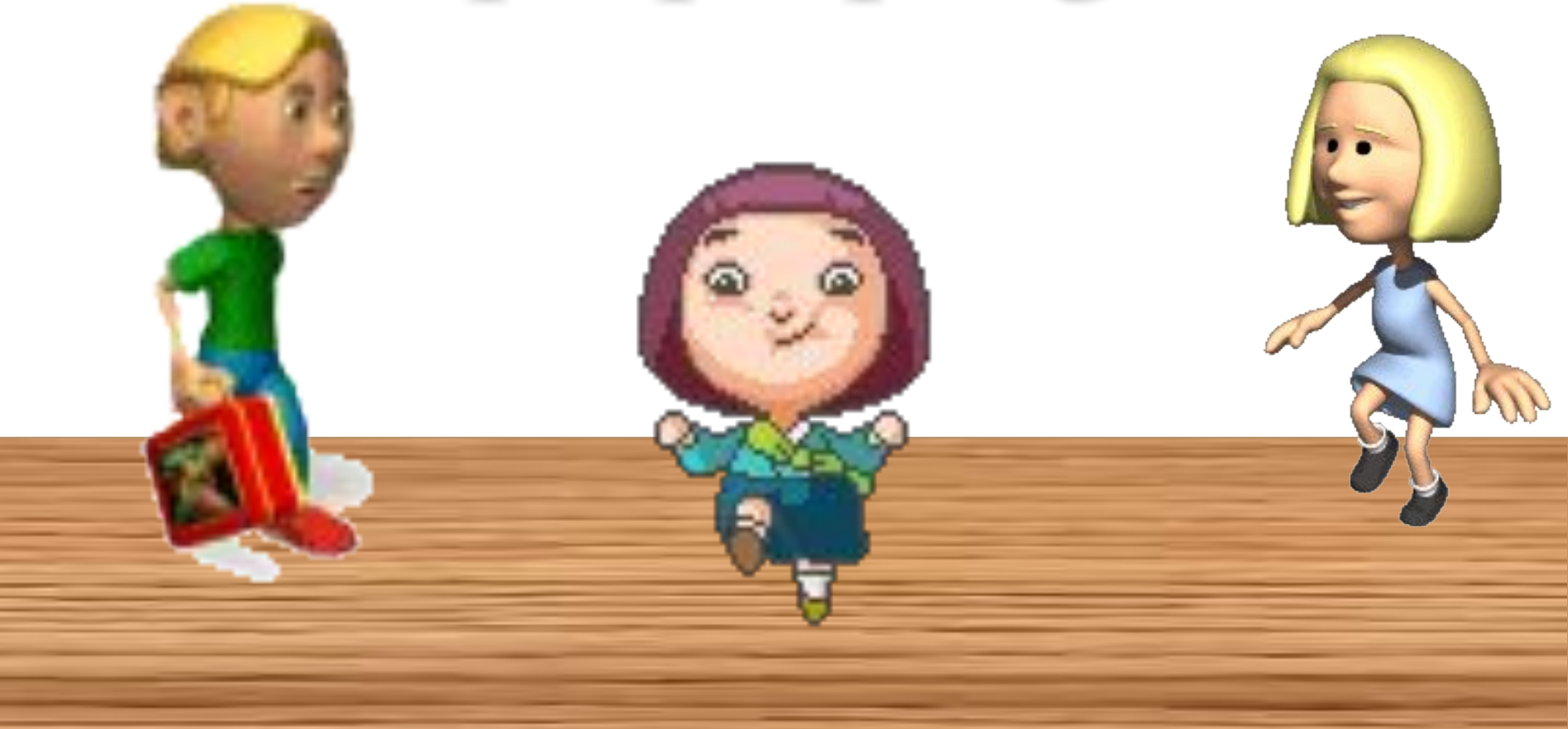

В класс вошла Маринка, а за ней Аринка. А потом вошел Игнат. Сколько стало всех ребят?

$$1+1+1=3$$

Сколько раз подходили кошке, каждому хотелось быть первым. Потом я бежала к маме, лежала кошка спокойно. Спрятались еще трижды, не спеша крутился я трижды. Плохо-плохо непослушным без конца трижды слушать трудно.

Сколько было непослушных?

$$1+1+1=3$$

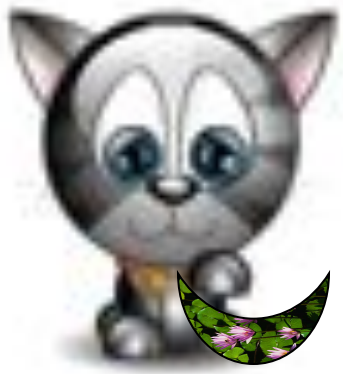

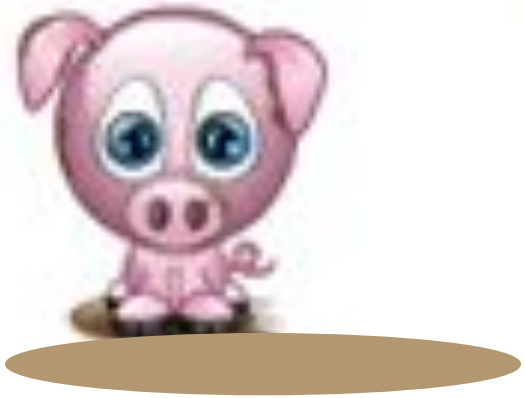

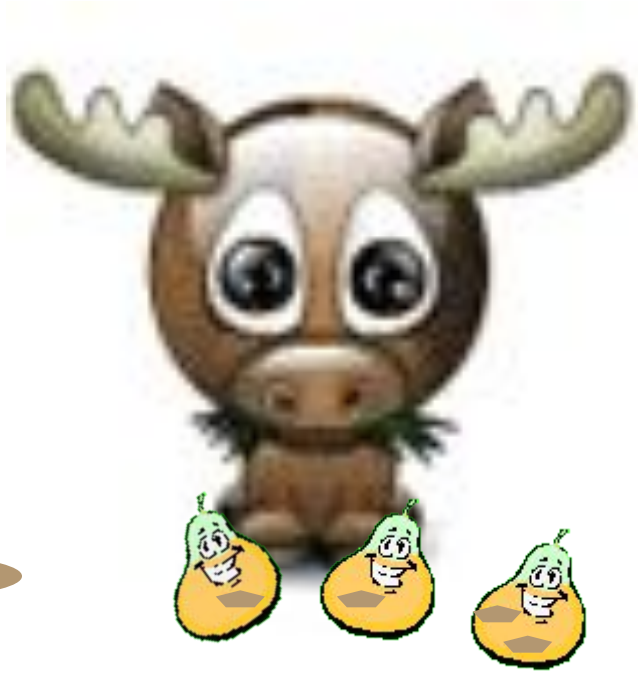

четыре

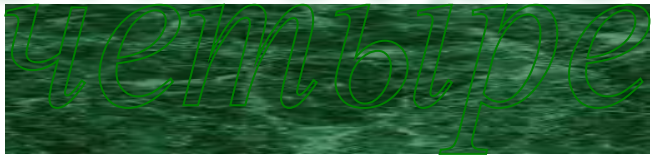

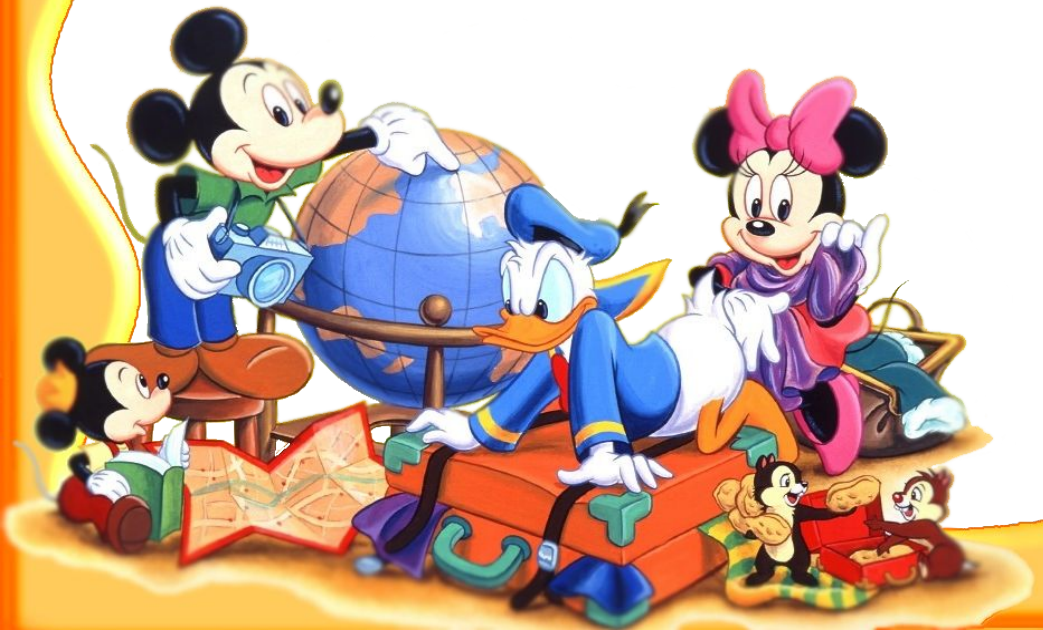

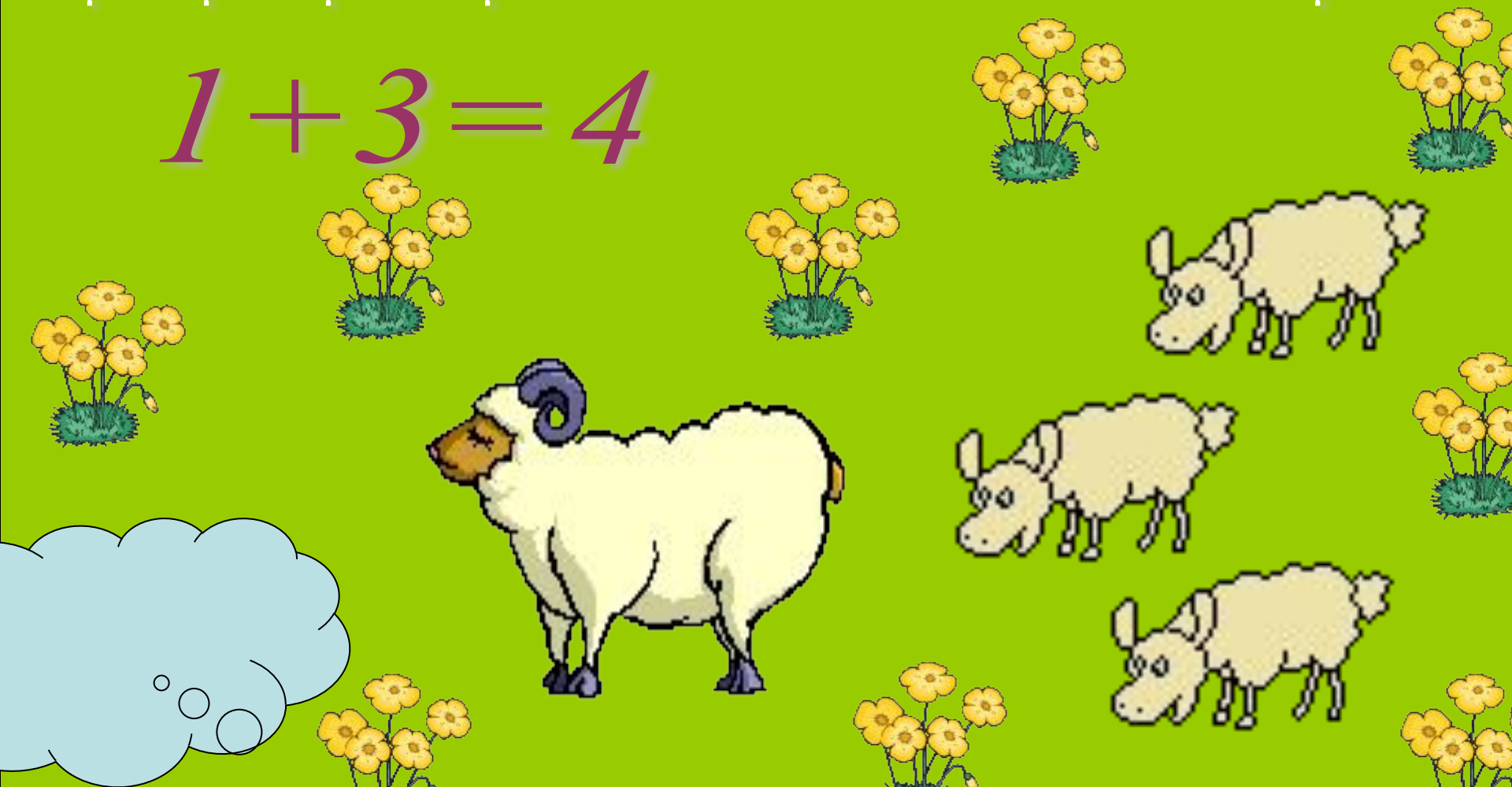

Через поле по прямой шел баран на водопой. Трех овечек за собою вел он важно к водопою. Сколько вместе их? Считайте! Ответ быстро назовите!

$$1+3=4$$

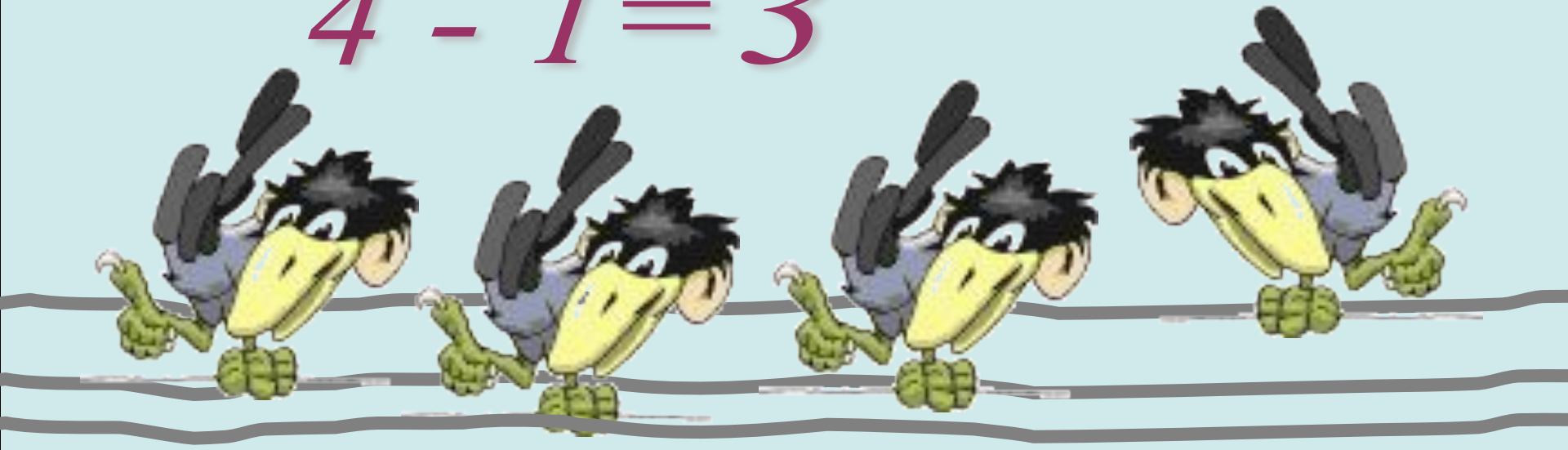

Четыре сороки пришли на уроки. Одна из сорок не знала урок. Сколько прилежно трудилось сорок?

$4 - 1 = 3$

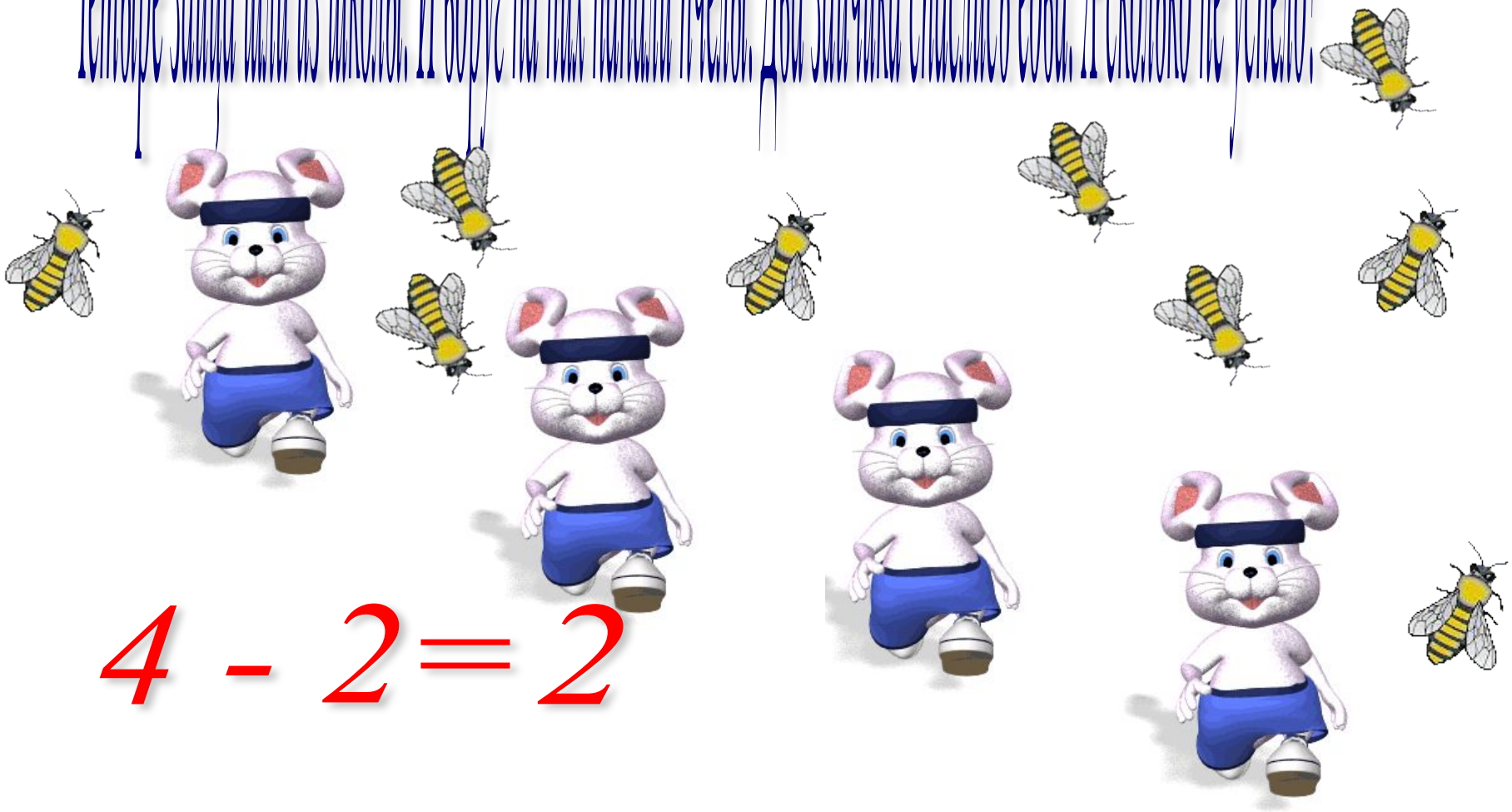

Четыре зайца шли из школы. И вдруг на них напали пчелы. Два зайчика спаслись сами. А сколько не успело?

$4 - 2 = 2$

Под кустами, у реки жили майские жуки. Дочка, сын, отец и мать. Кто успел их сосчитать?

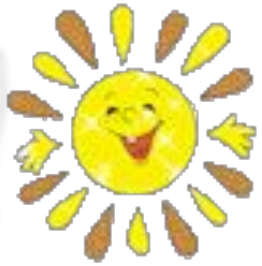

$1+1+1+1=4$

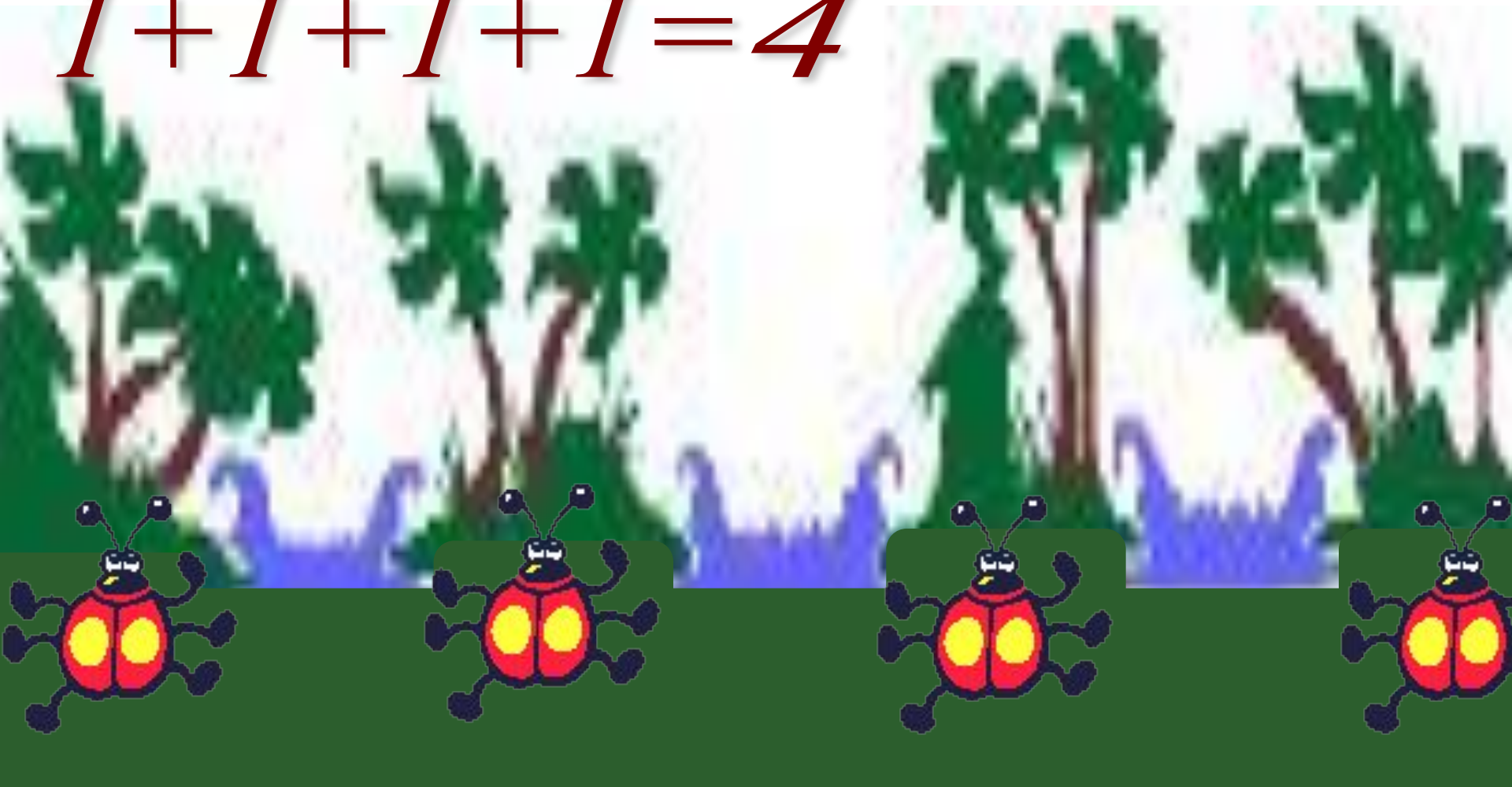

Я рисую домик. Три окошка, дверь с крылечком. Нужно еще одно, чтобы не было грустно. Посчитаем окошки в домике? Сколько

3+1= 4

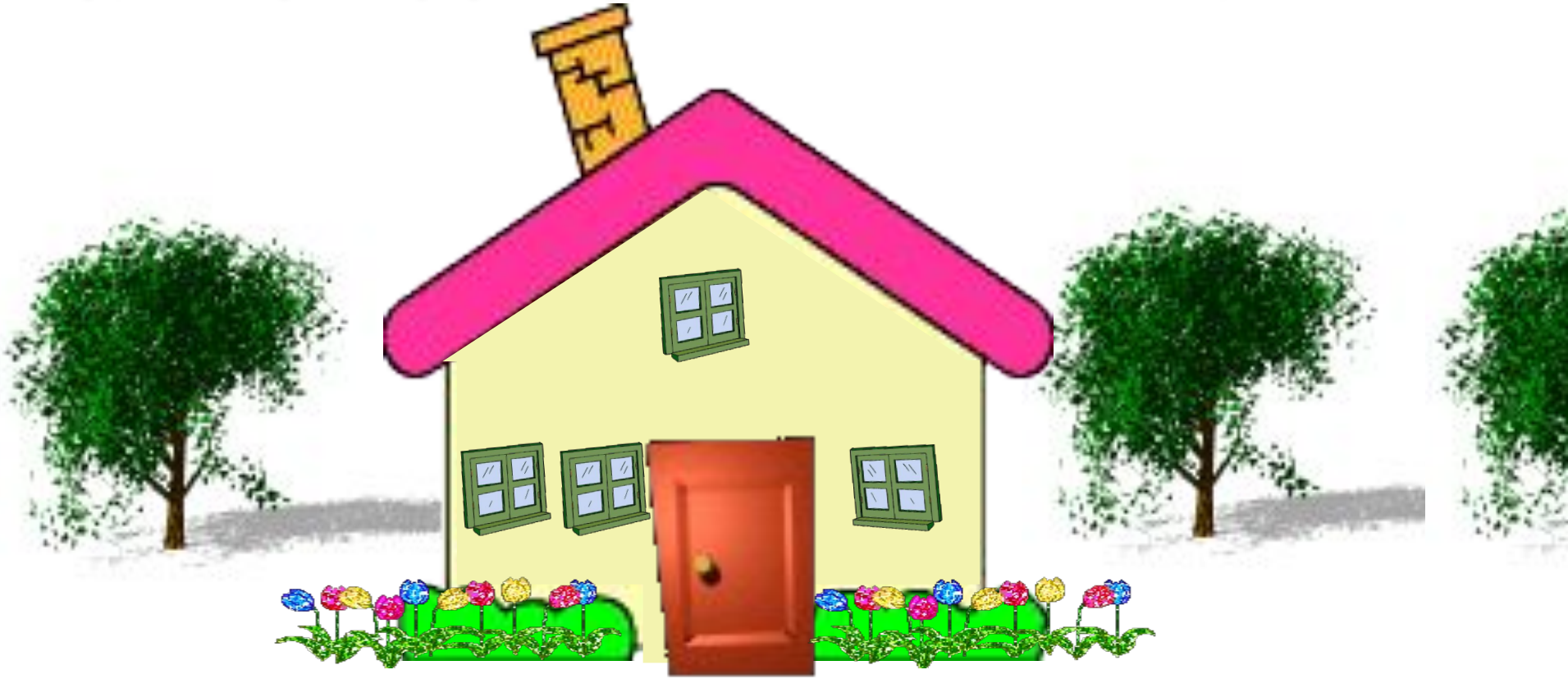

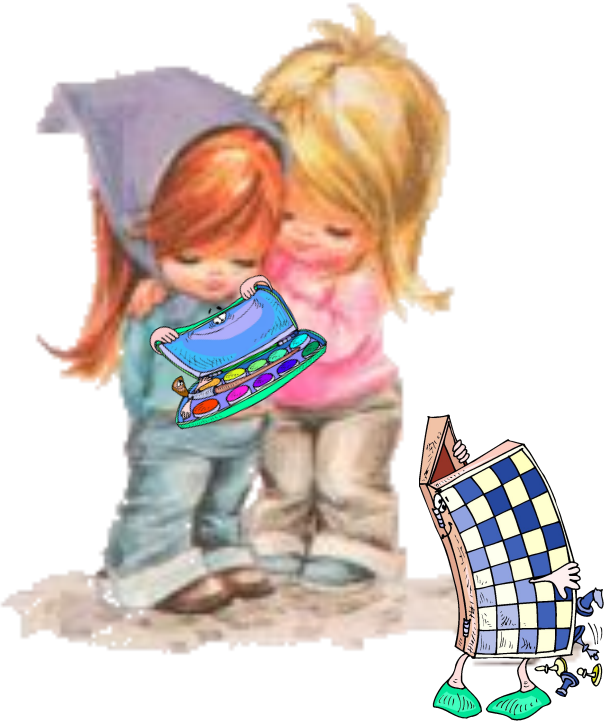

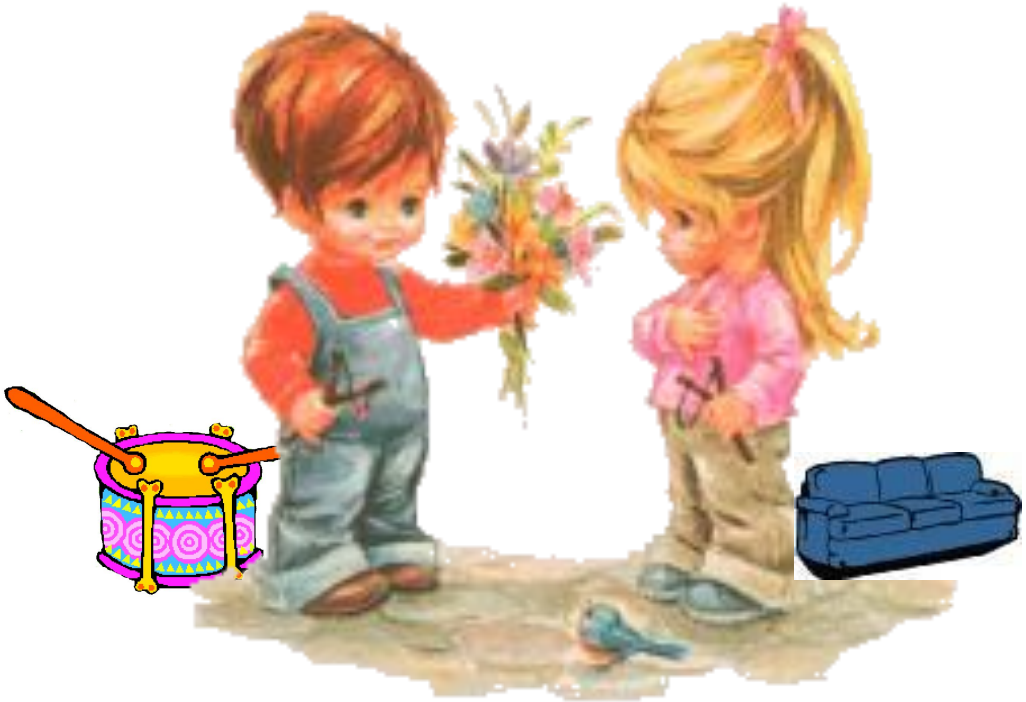

Мать игрушки принесла и ребятам раздала. Подарила Маше шашки, а Танюше - краски, Сыну Ване - барабан, дочке Милочке - диван.

$$1+1+1+1=4$$

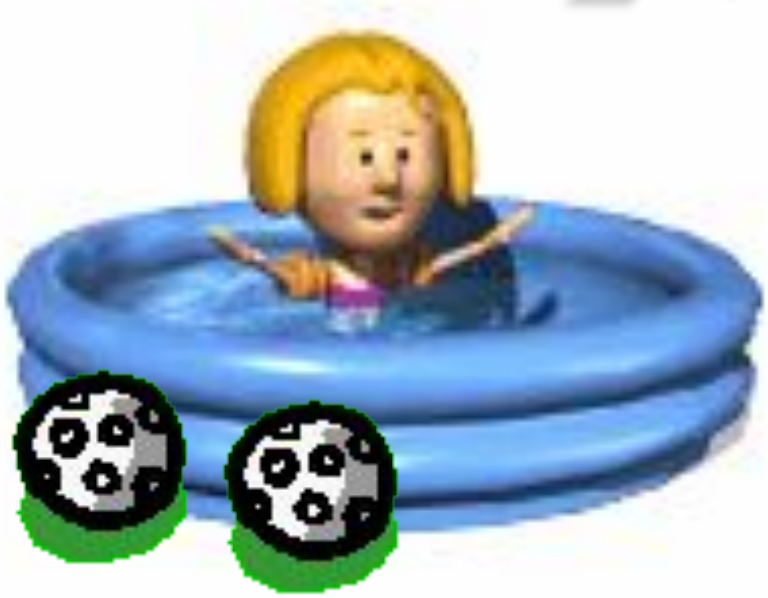

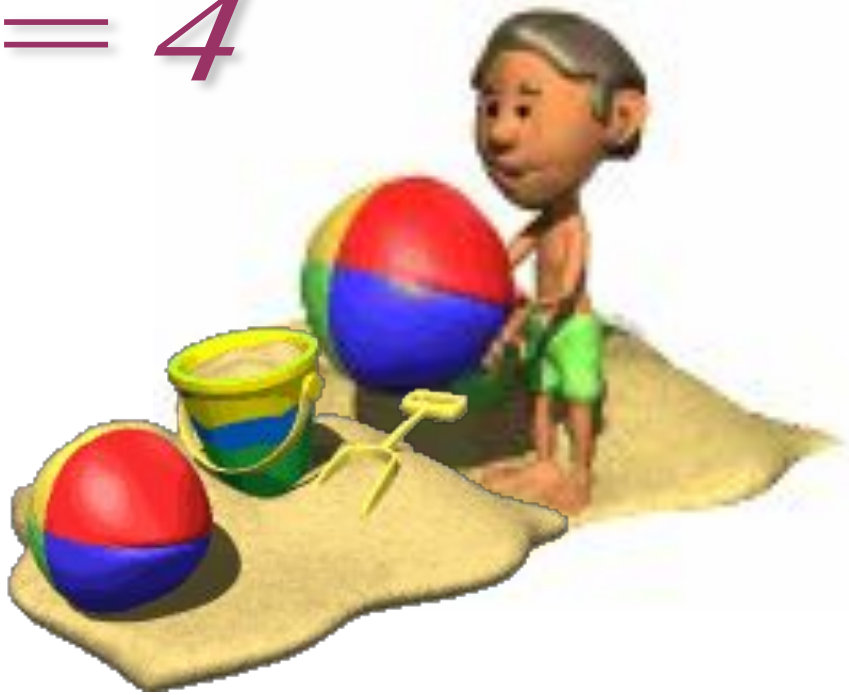

Два мяча у Ани, два мяча у Вани. Два мяча да два, малыш! Сколько их, сообразишь?

$$2+2=4$$

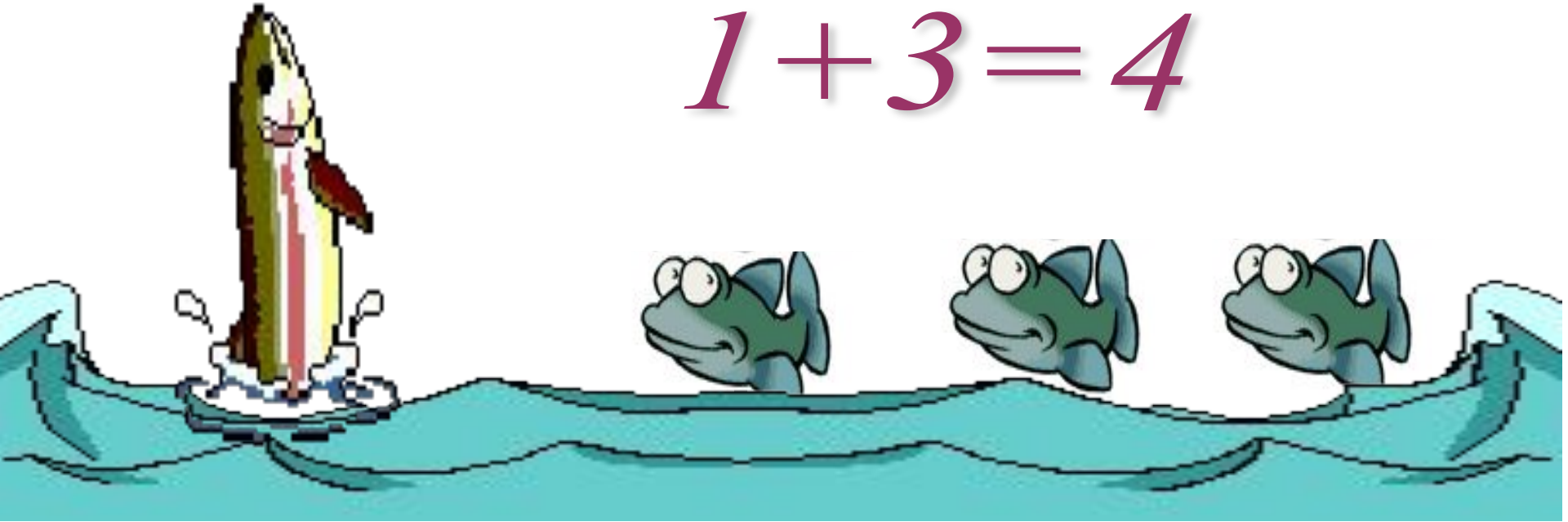

Щучка в озере жила. Червячка с крючка сняла. Аккуратно щучку поймала, Прозвала щуку Тройка. Говорит всем ученикам: - Ну и щука хороша!

$$1+3=4$$

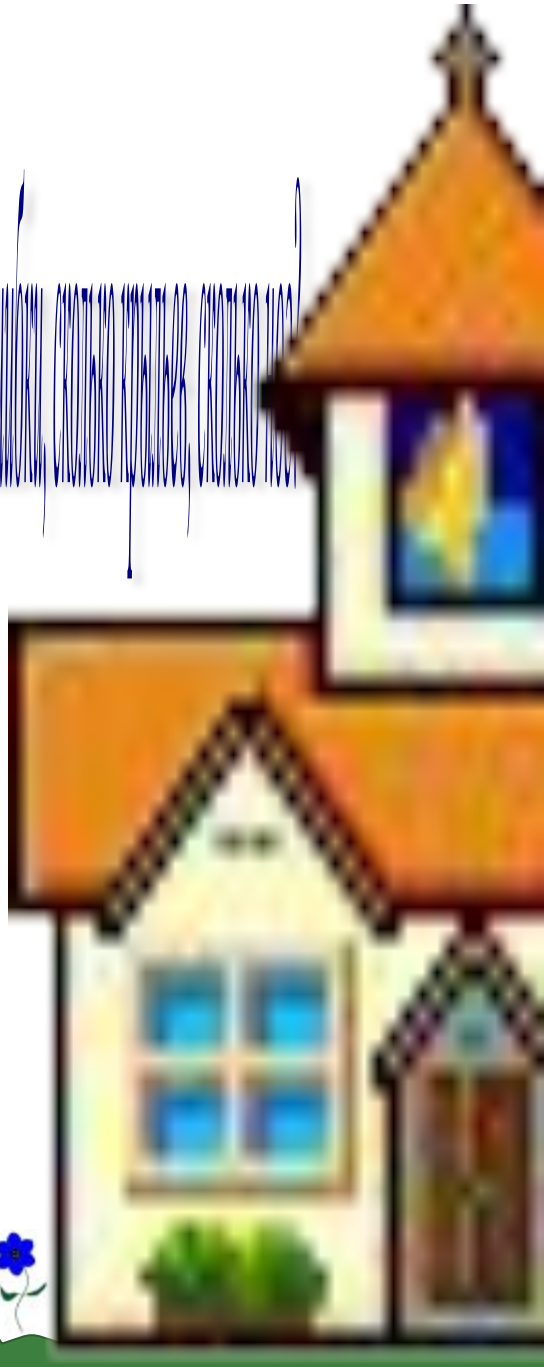

Вышли с хозяином слонята, два друга из затона. Ну ладно, слонята, все наши вам поклон. Вышли сразу на тропинку. Сосчитали в ряд друзья. Сосчитали - ни больше, ни меньше, ровно трое, стало два.

$$2+2=4$$

Ехали две мачки по полю две мачки, В каждой по две кошки и по две собачки. Сколько было мачек, кошек и собачек?

$1+1=2$

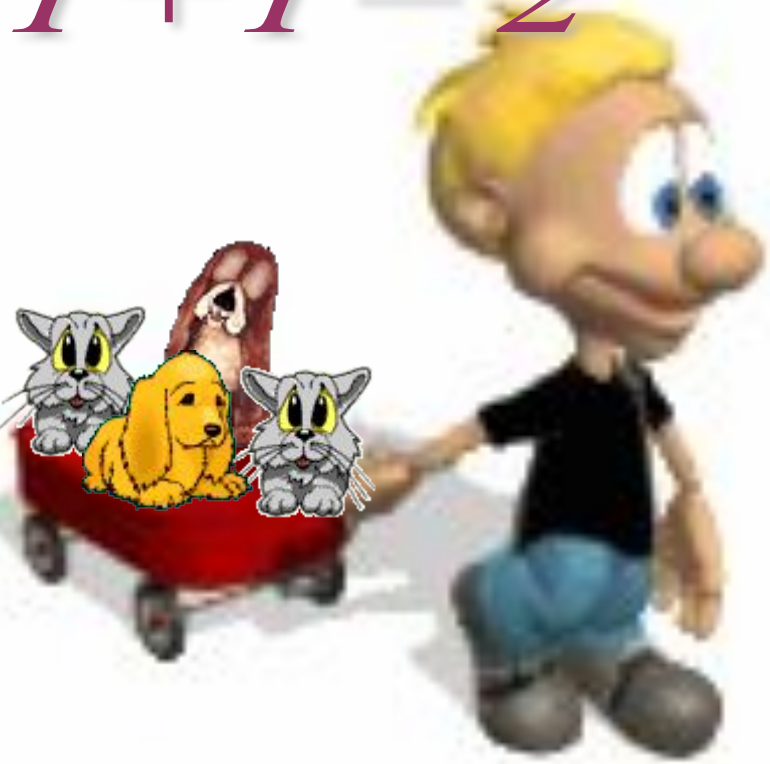

$2+2=4$

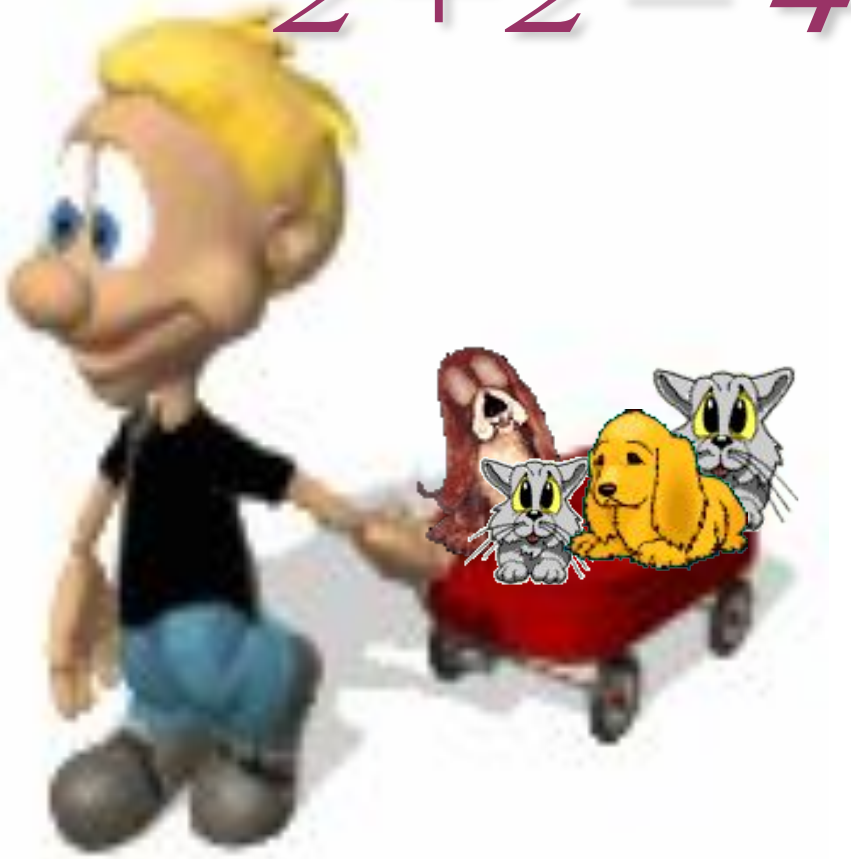

Ну-ка, сколько здесь ребят На горе катается? Трое в саночках сидят, Один дожидается.

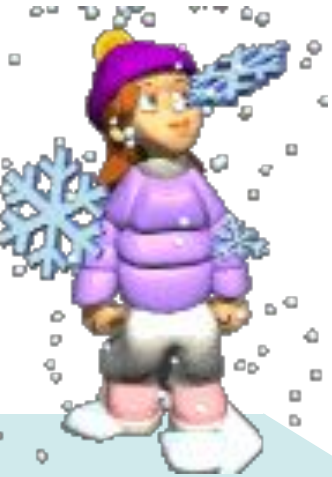

$$3+1=4$$

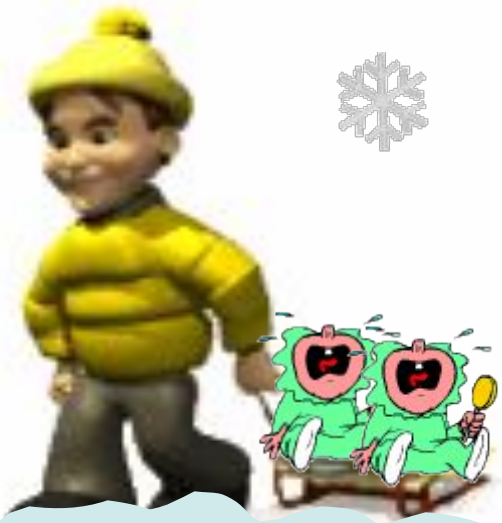

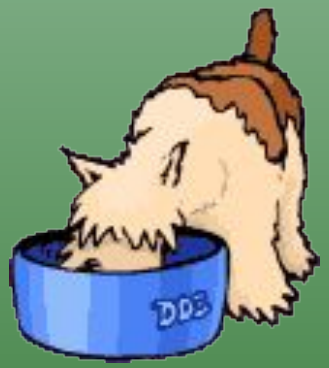

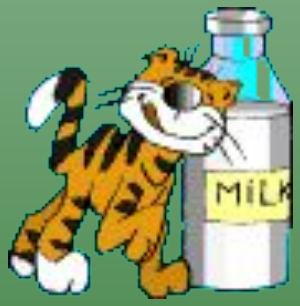

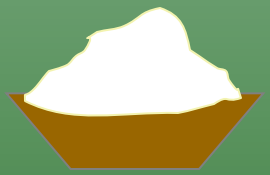

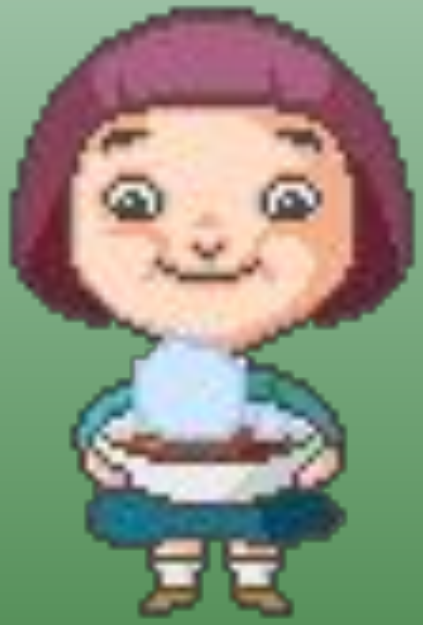

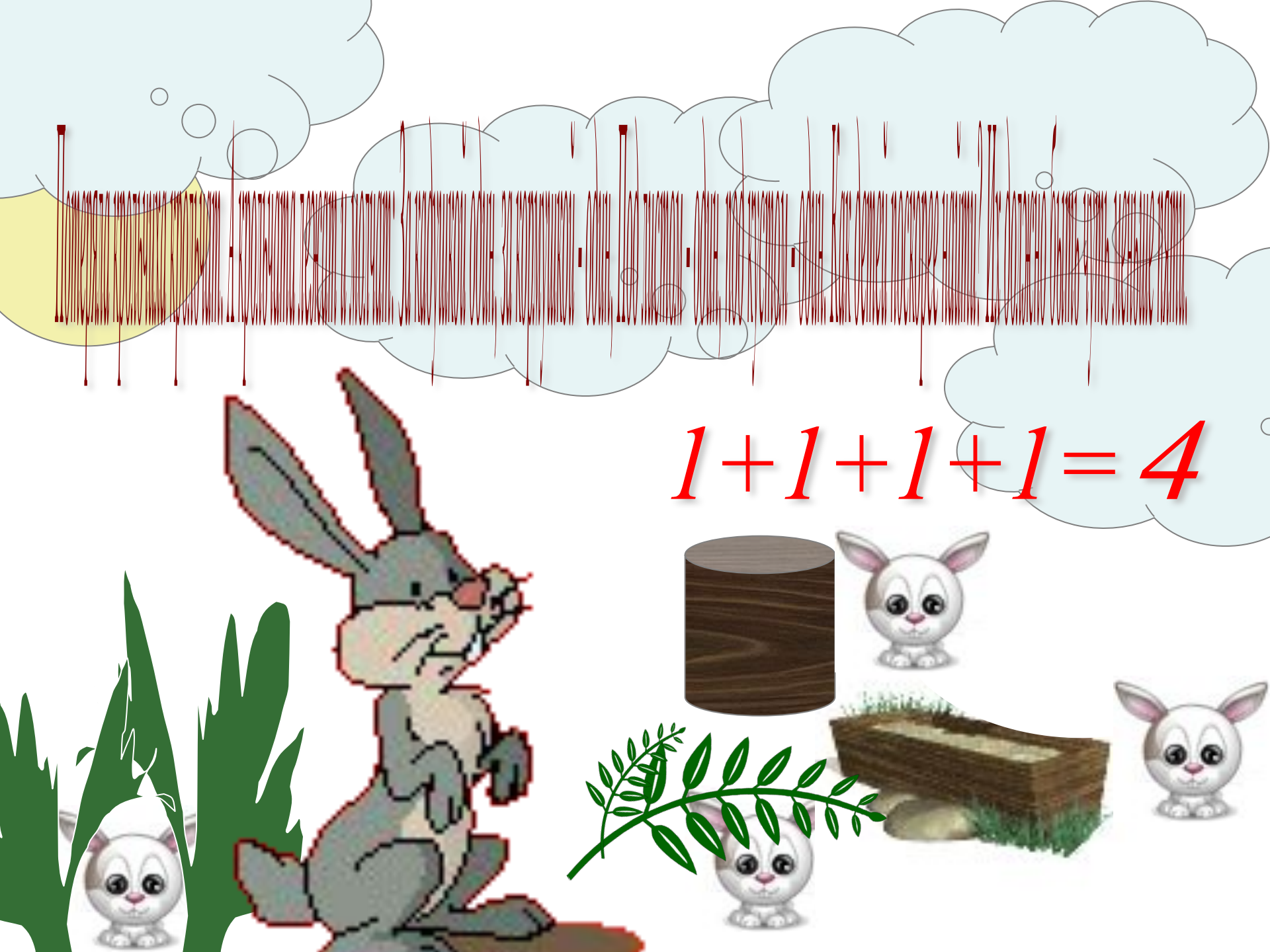

Дети называют объект: Собачка - в миске, в бутылочке - молоко. Курочка - на ручке - пшена в черепушке. А Машенька - в тарелке, в сахарном песке в мелком.

$$1+1+1+1=4$$

1+1+1+1=4

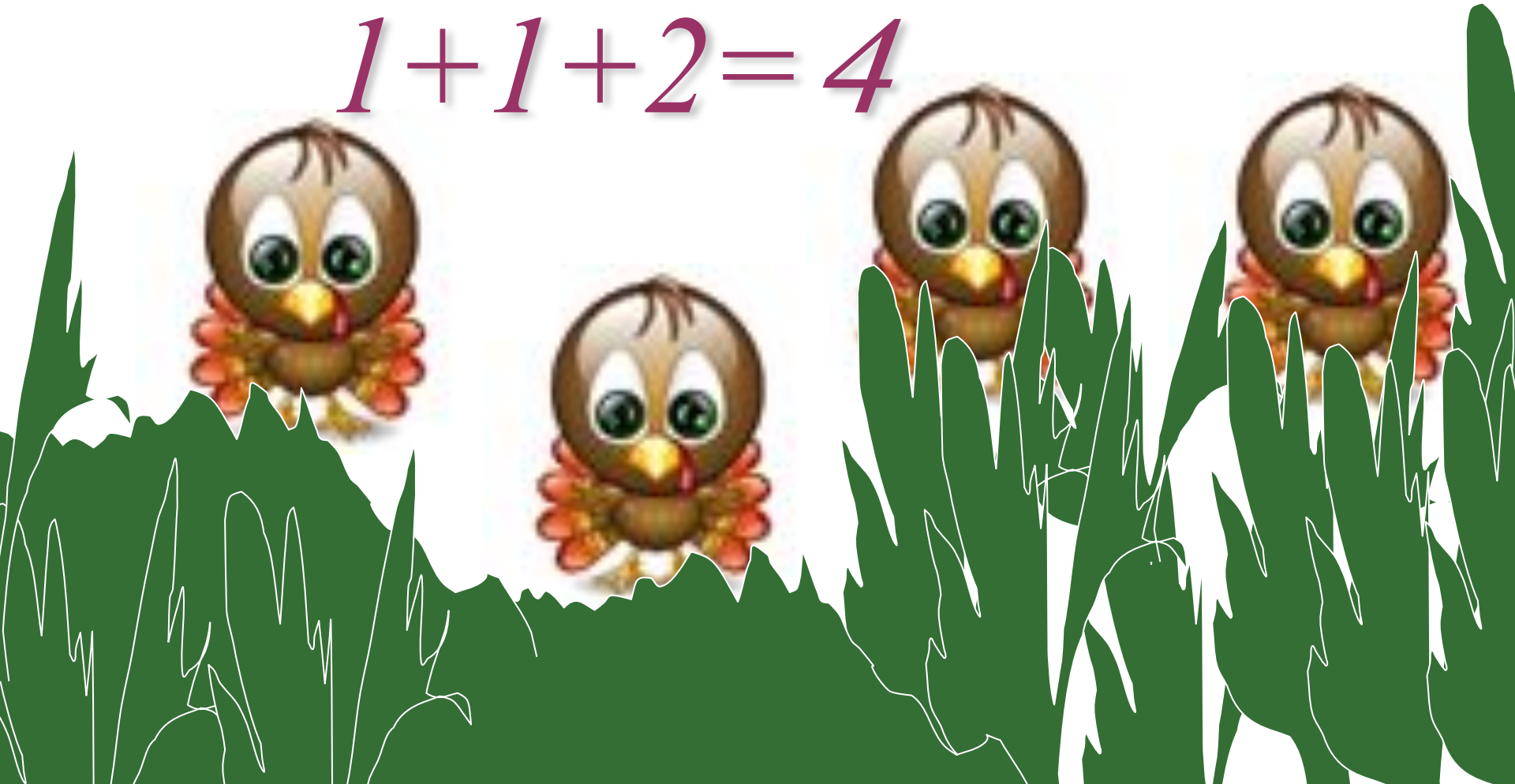

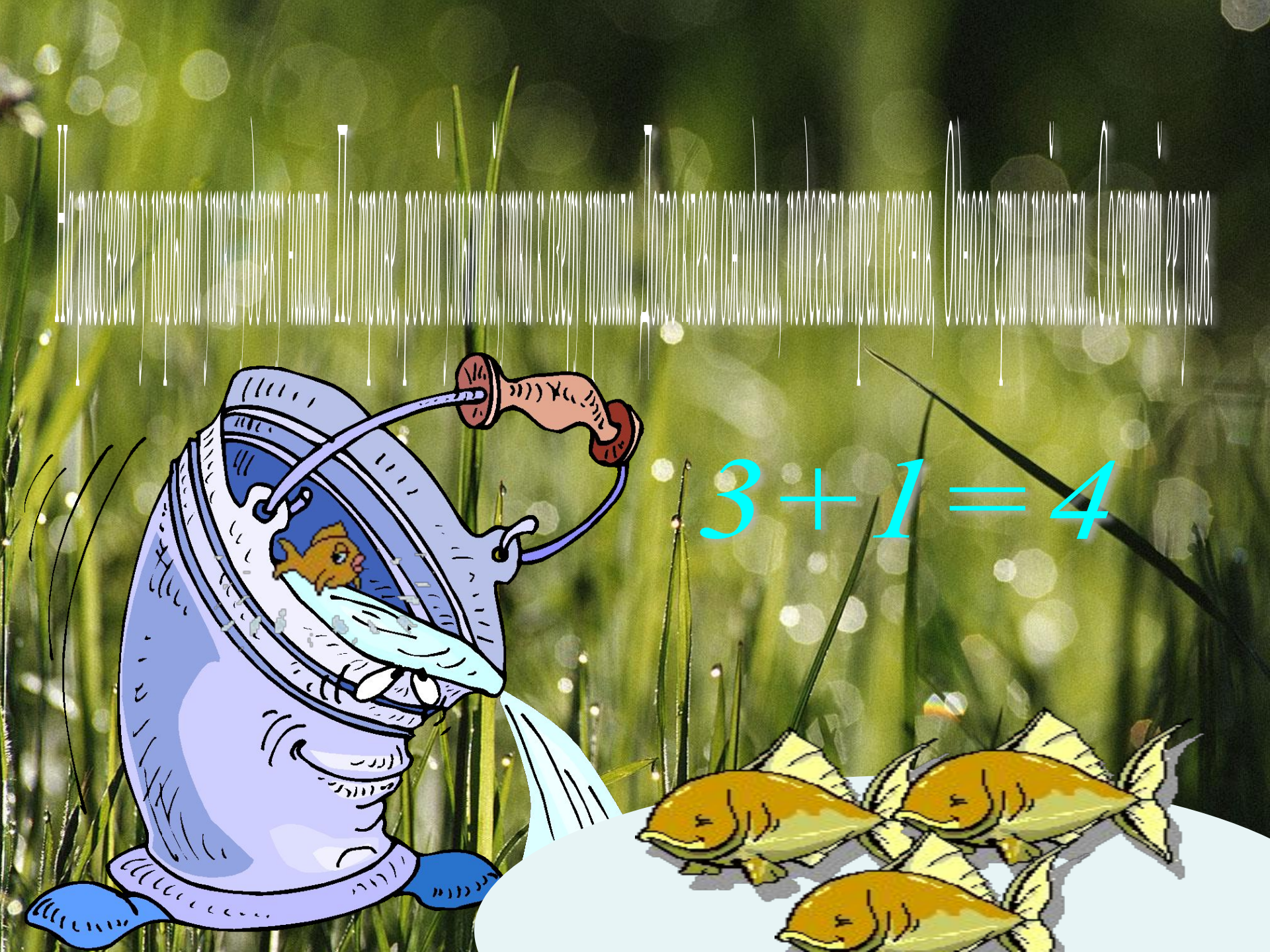

В садике гулял павлин, подошел еще один. Два павлина за кустами. А всего? Считайте сами.

$$1+1+2=4$$

3+1=4

К реке бежали утята: Серенький, Беленький, Полосатенький и хохлатый. Утенок - малыш за ними спешит. Сколько их вместе? Скорее сосчитай.

$$3+1=4$$

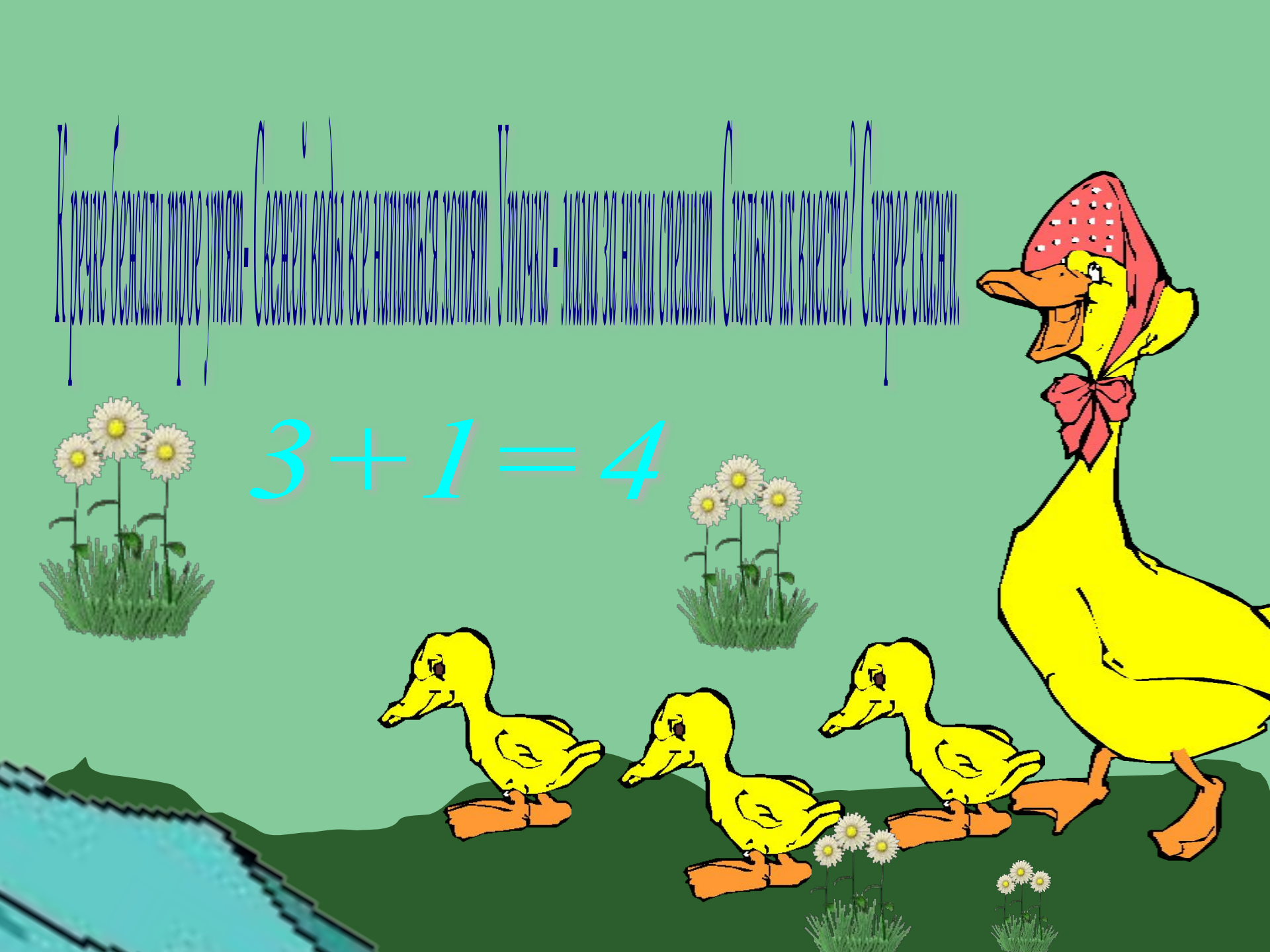

Два пингвина в черных фраках Спорят целый день. Обидно Им один решить не может: Два он два. Кто им поможет?

$$2+2=4$$

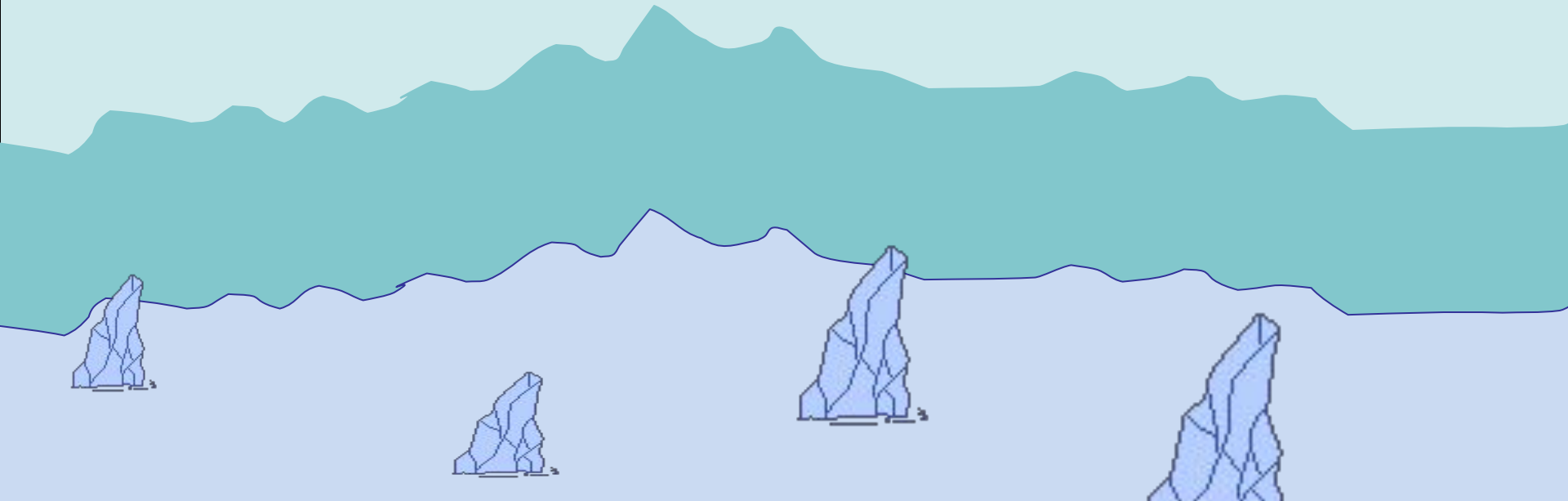

Как - то четверо ребят с горки покатились. Двое там еще сидят. Сколько уж скатились?

$4 - 2 = 2$

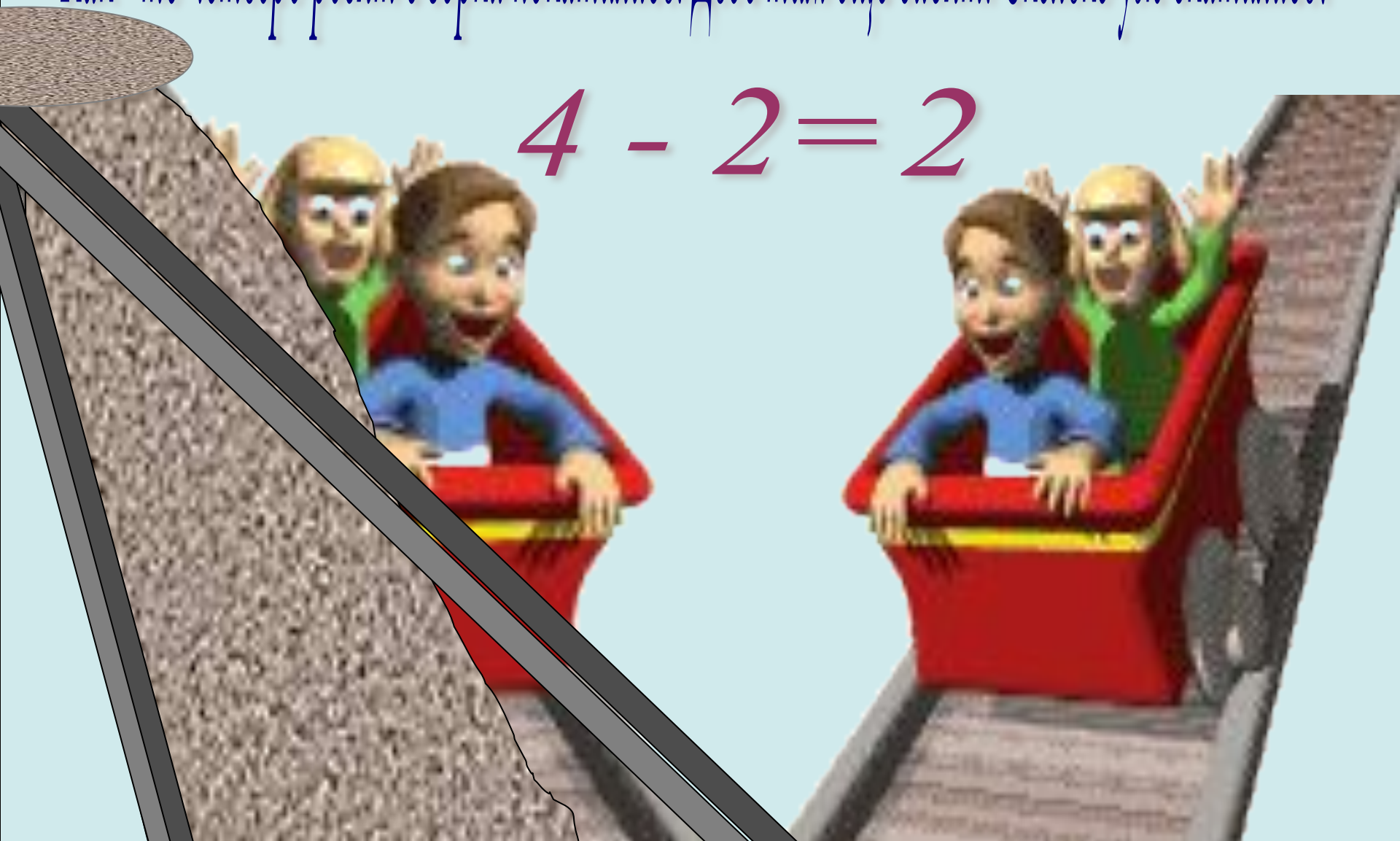

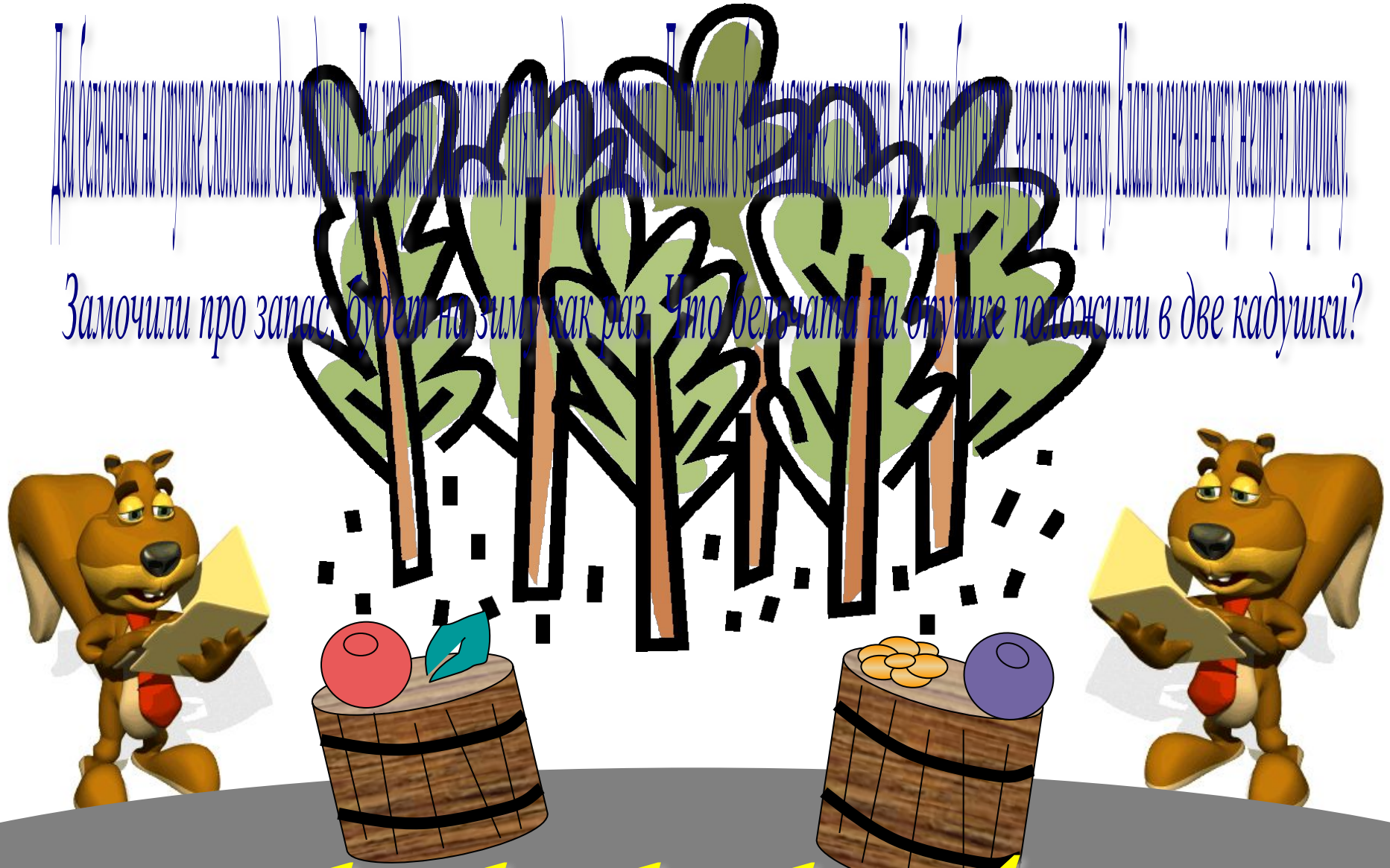

Дед Бобылёнка на опушке соплетнули две кадушки, чтобы в каждой по четыре черёмухи, каждая по четыре жёлтые подушки.

Замочили про запас, будет на зиму как раз. Что бельчата на опушке положили в две кадушки?

$1+1+1+1=4$

Мурка, кошка-мышеловка, сидела перед мышкой в клетке. И сейчас к норе подкрадывалась. Цап! Еще одна попалась. Вот так Мурка! Сколько ей удалось поймать мышек?

$3 + 1 = 4$

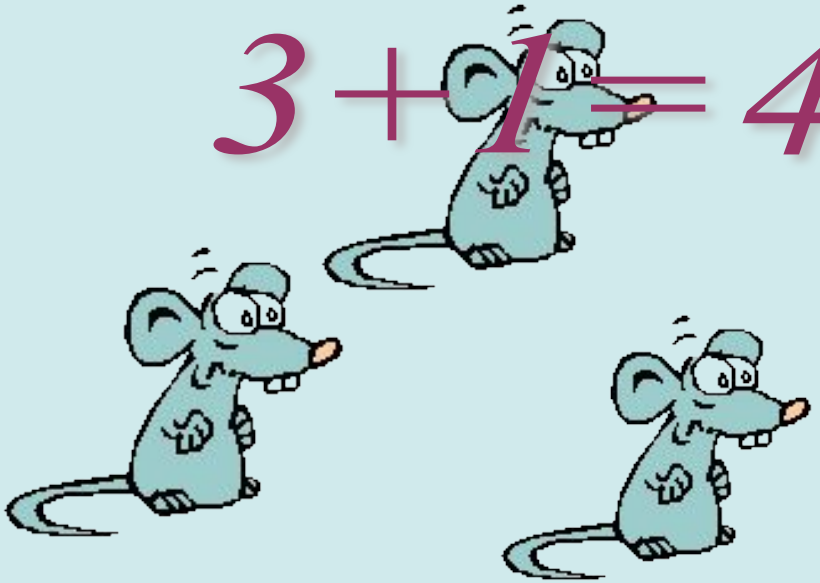

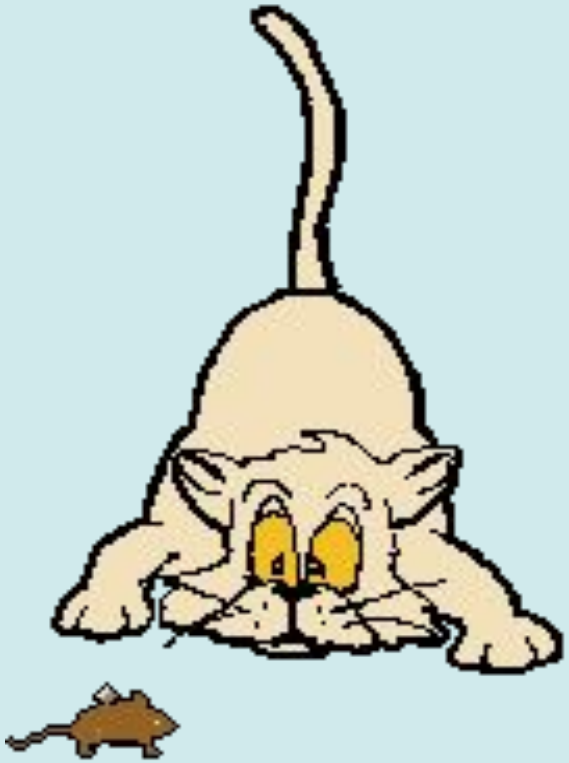

Красиво вышила Татьяна две лилии и два тюльпана. Какие чудные цветы! А сколько их, нам скажешь ты?

2 + 2 = 4

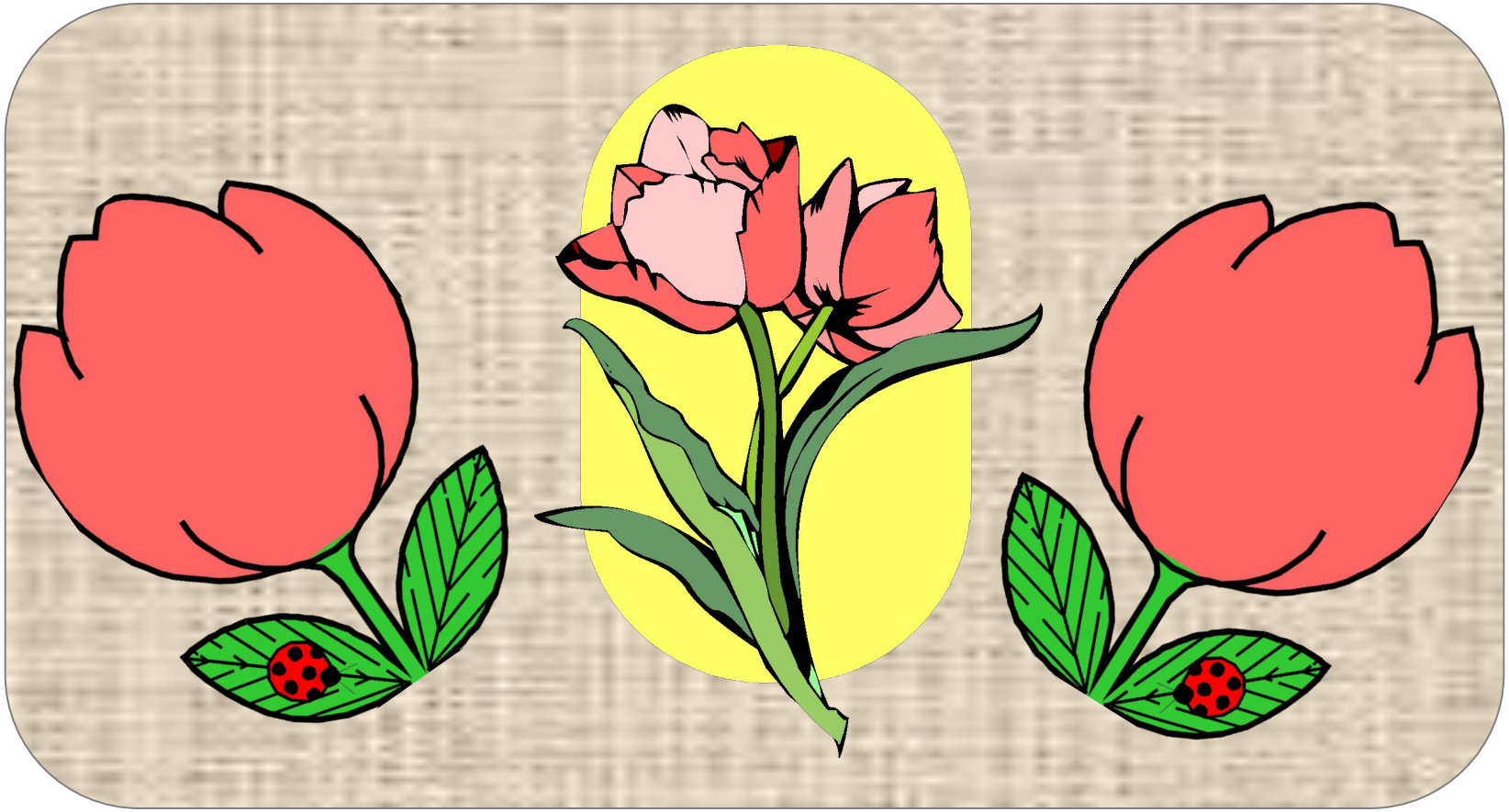

У Коли и Марины четыре мандарина. Из них у брата - три, а сколько у сестры?

$4 - 3 = 1$

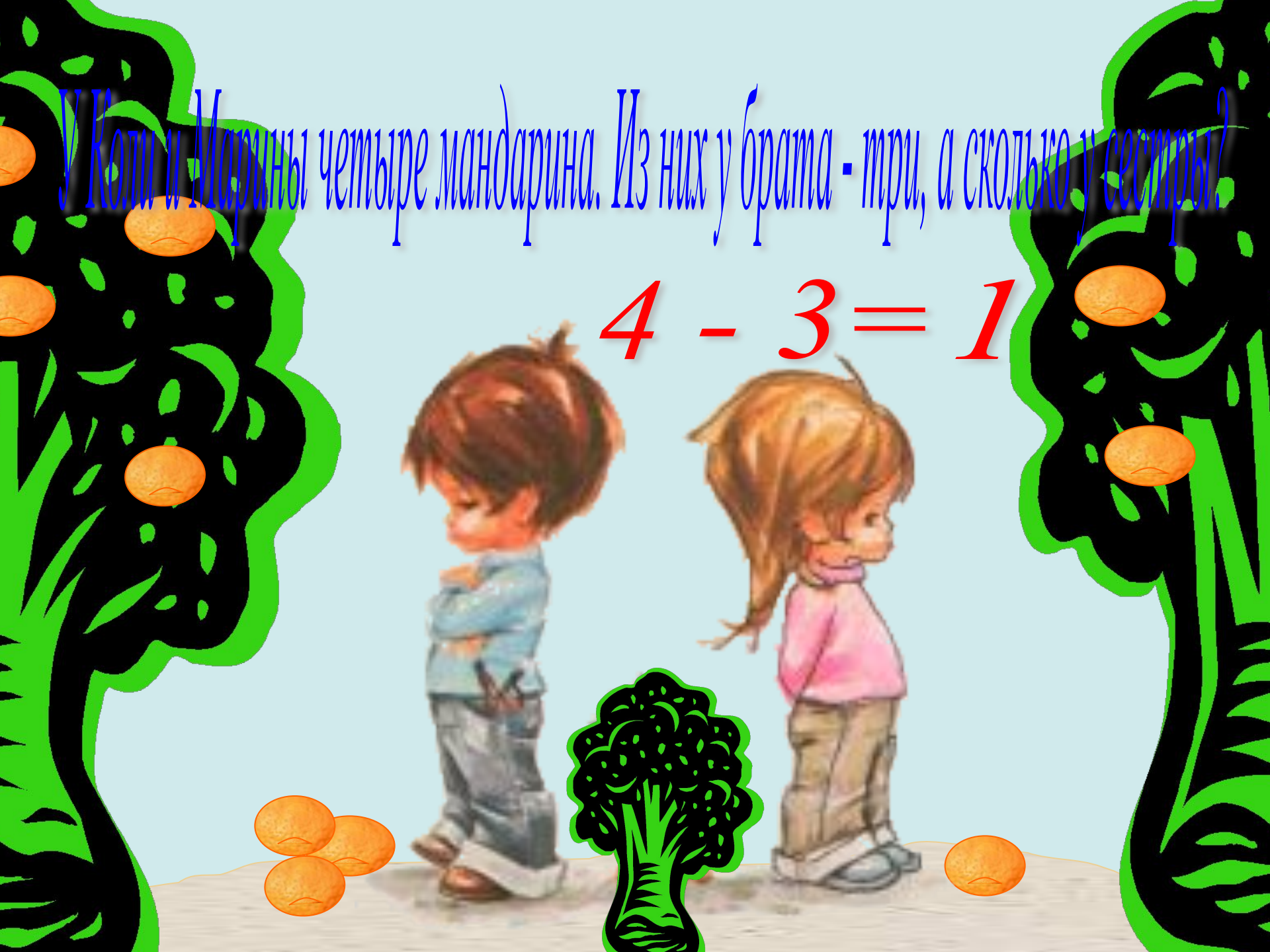

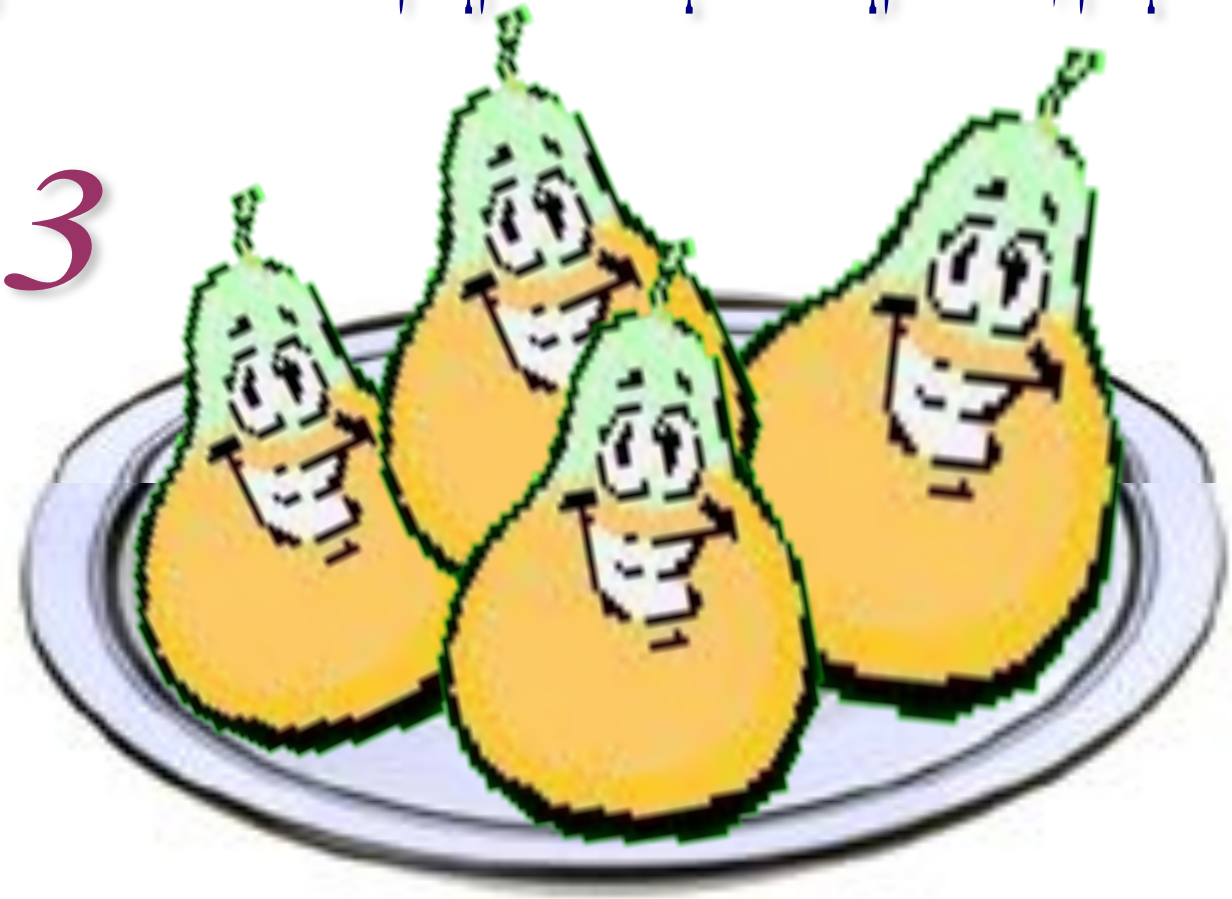

На блюдце у Андрюши четыре жёлтых груши. Есть мальчик захотел, одну из груш он съел. Теперь считайте груши на блюдце у Андрюши.

$4 - 1 = 3$

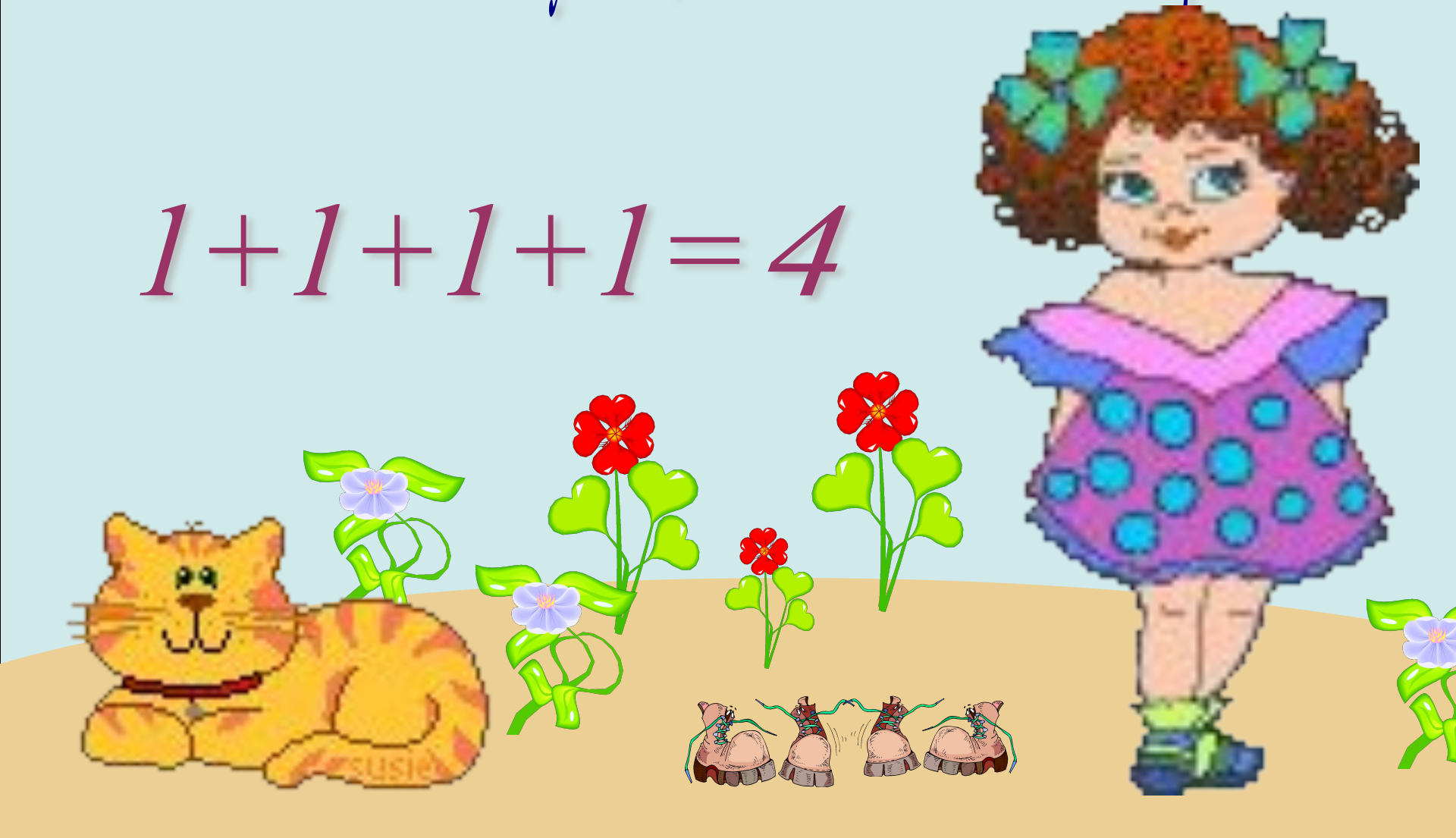

Сколько ботинок Оля купила, Чтоб кошка лапок не промочила?

$1+1+1+1=4$

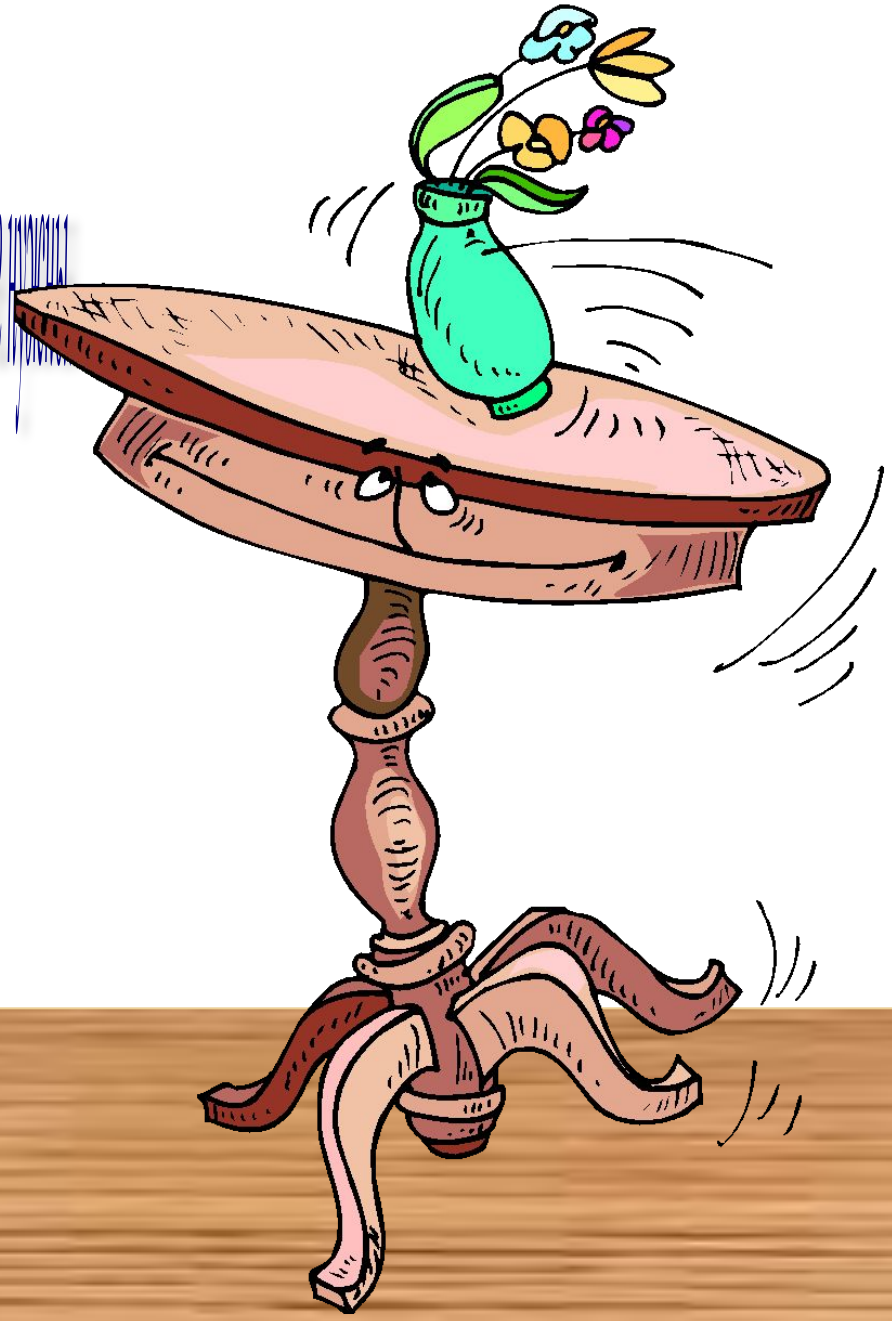

У столика была одна нога. Но зато с хорошей опорой. Но столик на ногу опирался. Столик на ногу свалился. Но зато с хорошей опорой.

$$2+2=4$$

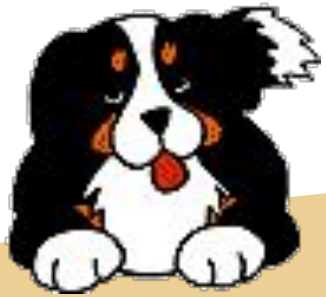

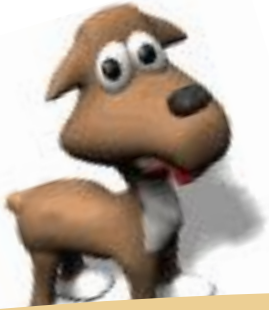

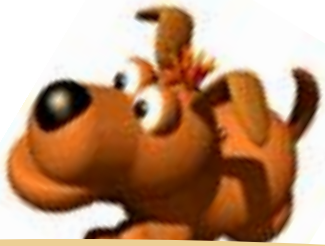

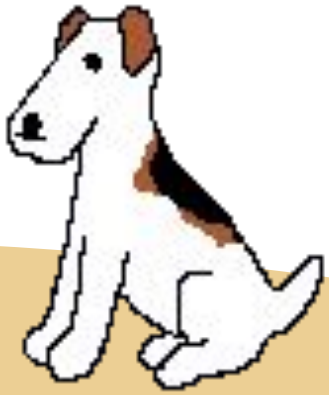

Хвостов у этих псов ровно четыре. У борзой он как свечка, у боксера - как картошка, Хвост на хвосте, да этих четыре. На крючок похожи у бобра. Сколько, ответьте, разных хвостов у собачьих красоты.

Перечисли их попробуй. Все назвать их должен ты!

$$1+1+1+1=4$$

Автор презентации –

Голдобина Елена Геннадьевна,

учитель начальных классов

МОУ СОШ №6

г. Чебаркуль Челябинской области

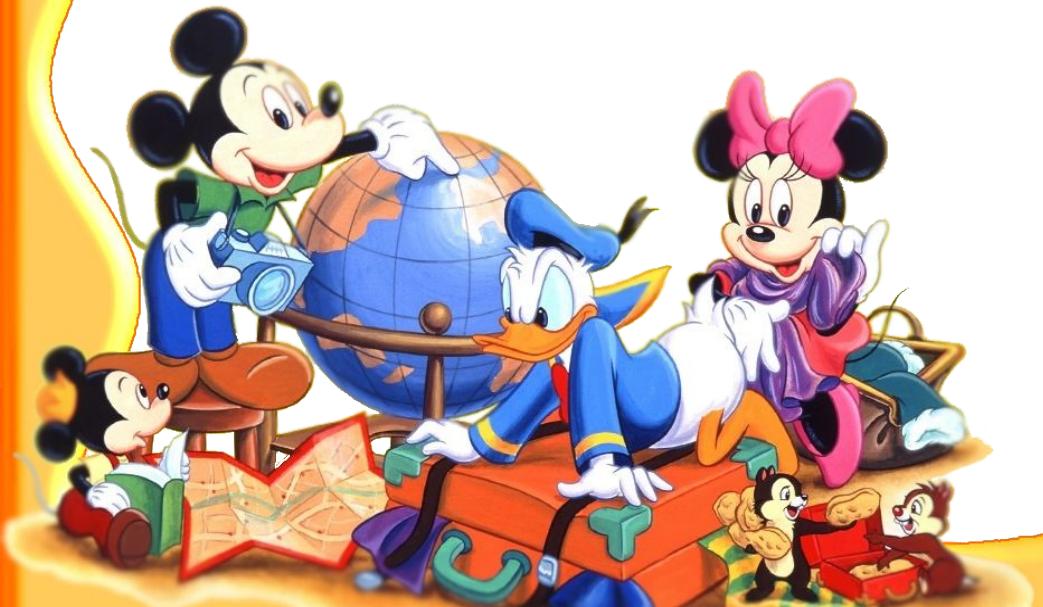

- http://www.happy-giraffe.ru/community/17/forum/post/8202/
- http://www.photosight.ru/photo/alone/2399208/
- http://effendi2009.narod.ru/siz-web/siz26.html
- http://blogs.privet.ru/community/lana-geotravel/89213018
- http://monro-diz.ucoz.ru/news/klip_art_osennee_nastroenie/2011-09-07-177
- http://www.diary.ru/~death-bel/?from=300
- http://forum.myjane.ru/viewtopic.php?t=6250
- http://www.clker.com/clipart-10104.html
- http://www.cherrysoft.ru/art/6410-lunnye-pejzazhi.html
- http://ecoferm.ru/goods/%D0%9B%D1%83%D0%BA
- http://forum.theabyss.ru/index.php?act=Print&client=printer&f=506&t=322154
- http://www.babylessons.ru/zagadki-pro-ovoshhi-luk/
- http://www.freerepublic.com/focus/f-news/2581083/posts
- http://robonovosti.ru/prototipy-koncepcii/1463-bespilotnik-iz-nasekomogo.htm
- http://fotki.yandex.ru/users/bip47/view/474978/
- http://warborn.ru/soki-privodyat-k-kariesu/
- http://www.liveinternet.ru/community/2332998/post155606775/
- http://wpapers.ru/wallpapers/animals/Cats/1912/1280-960.html
- http://ru.freepik.com/free-vector/mouth-clip-art_379800.htm
- В.Волина. Праздник числа. М.: Знание, 1993

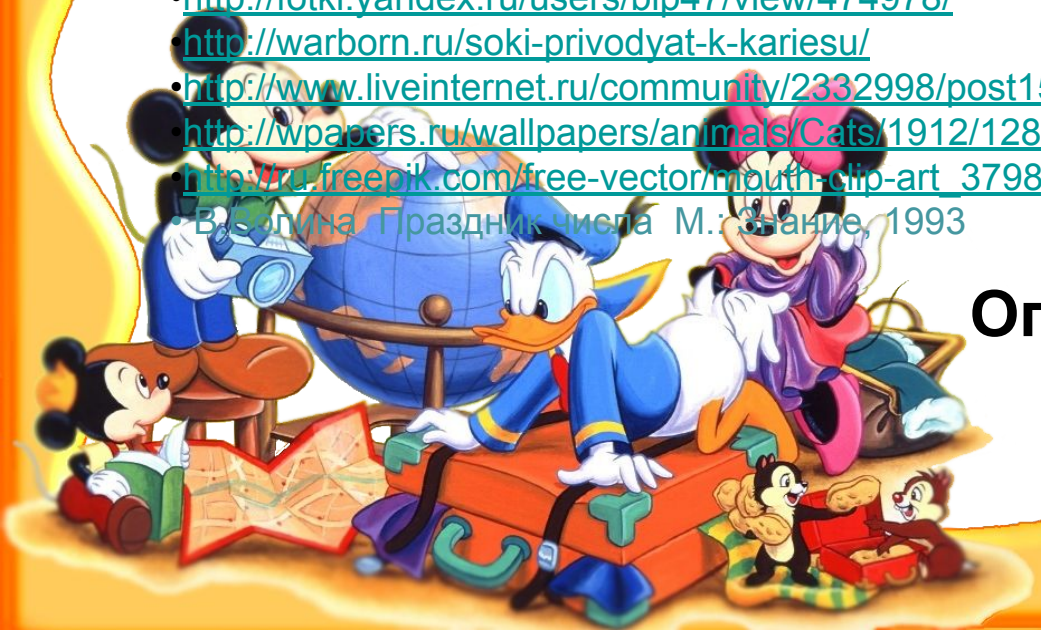

Опубликовано на сайте

viki.rdf.ru