Электрическое поле. Напряженность электрического поля

Физика, 10 класс

© Рахматуллин Радик Акрамович,
учитель физики МОУ «Александровская СОШ»
с. Александровка Александровского района Оренбургской области, 2011

Создатели электродинамики

Максвелл Джеймс Клерк

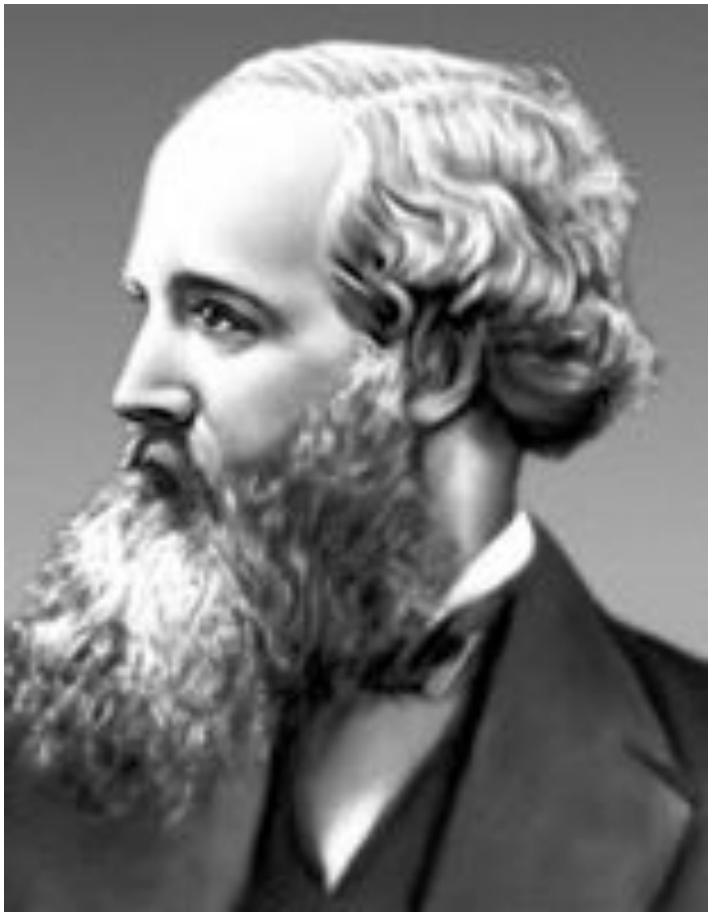

Фарадей Майкл

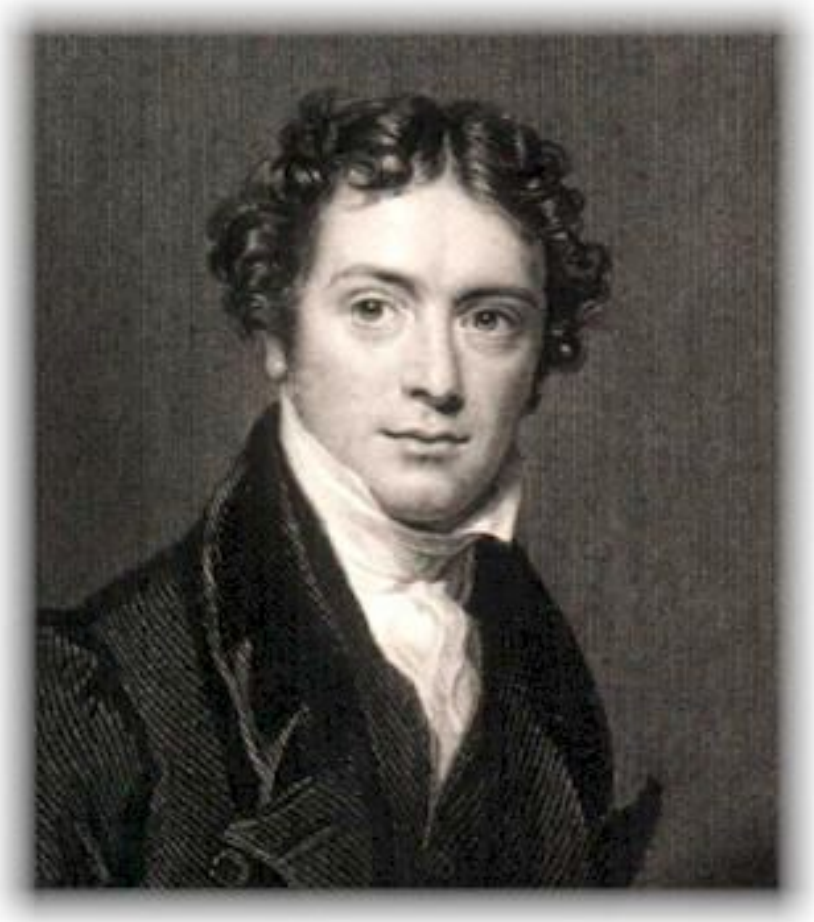

Напряженность поля. Принцип суперпозиции полей

$$\vec{E} = \frac{\vec{F}}{q}.$$

Напряженность электрического поля равна отношению силы, с которой поле действует на точечный заряд, к этому заряду

$$\vec{E} = \vec{E}_1 + \vec{E}_2 + \ldots .$$

Напряженность электрического поля, создаваемого системой зарядов в данной точке пространства, равна векторной сумме напряженностей электрических полей, создаваемых в той же точке зарядами в

Напряженность поля точечного заряда

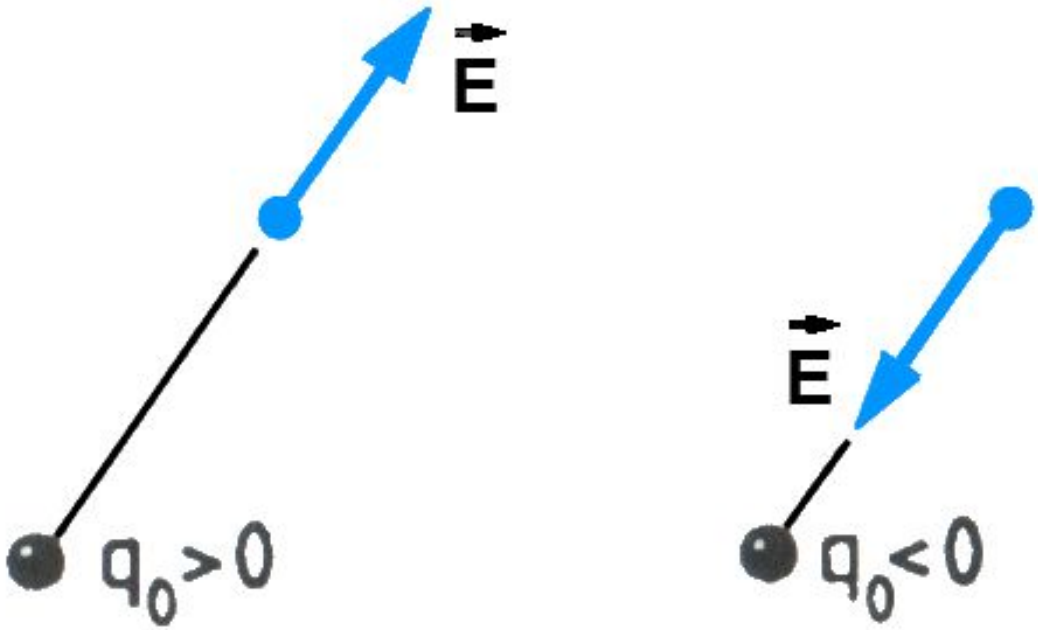

$$E = \frac{k|q_0|}{r^2}$$

Вектор напряженности в любой точке электрического поля направлен вдоль прямой, соединяющей эту точку и заряд

Благодаря принципу суперпозиции для нахождения напряженности поля системы заряженных частиц в любой точке достаточно знать выражение напряженности поля точечного заряда.

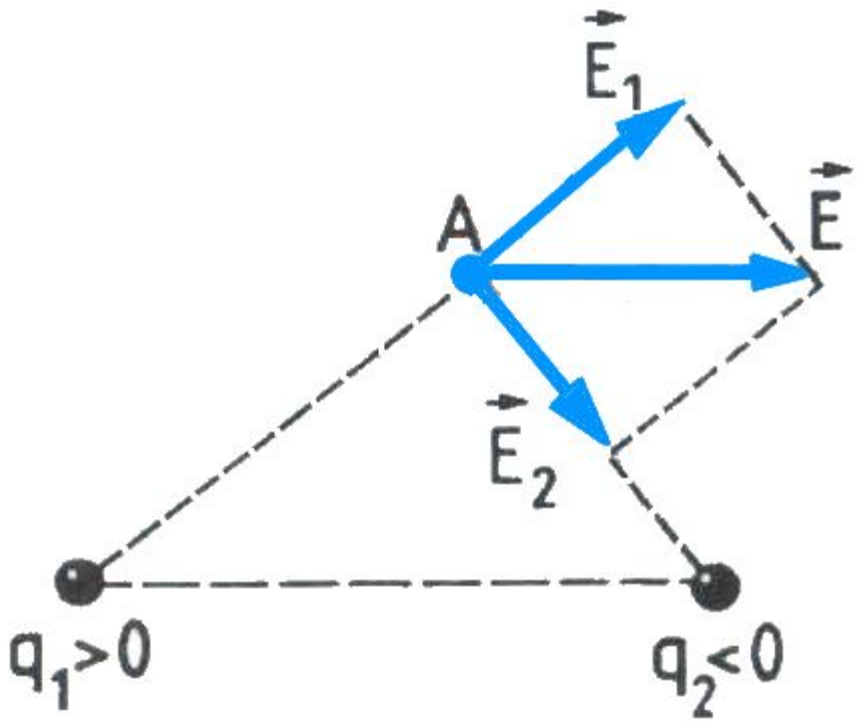

$$E = \frac{k|q_0|}{r^2}$$

На рисунке мы видим, как определяется напряженность поля в точке А, созданная двумя точечными зарядами

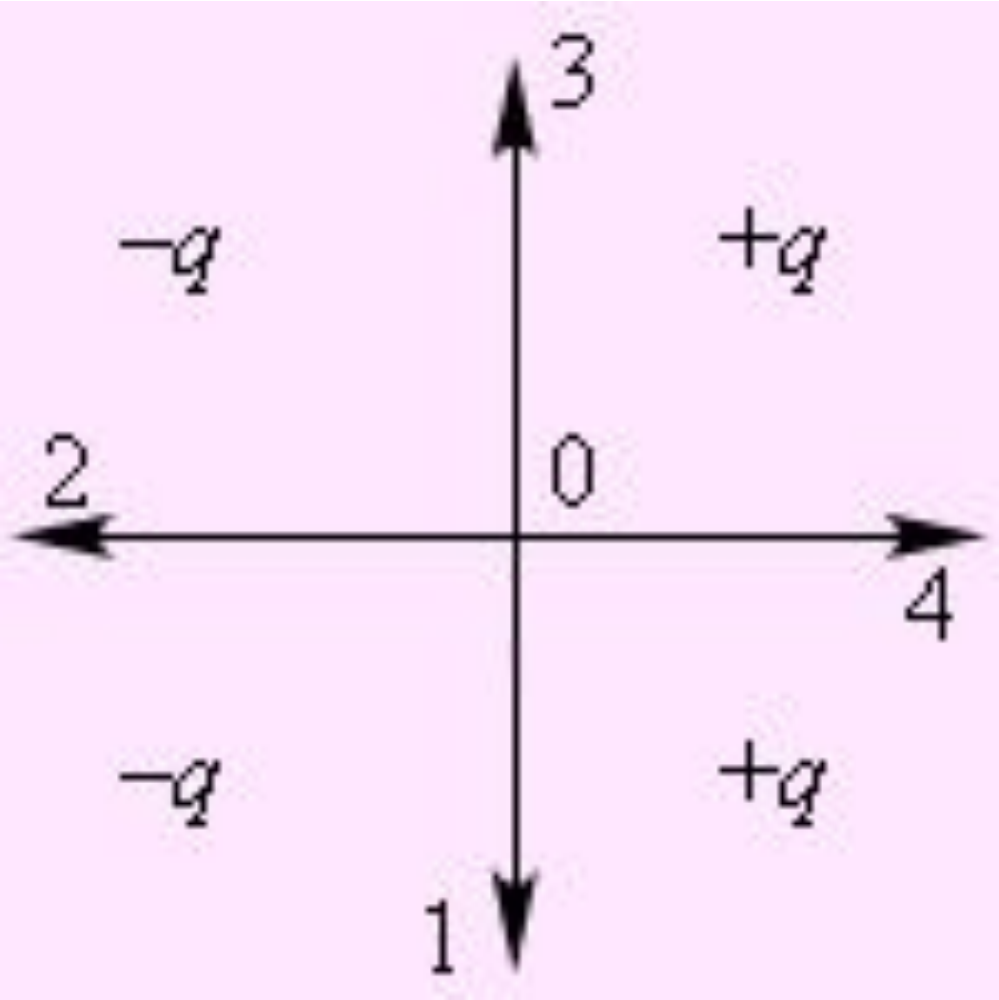

Каково направление вектора напряженности электрического поля, созданного равными по модулю зарядами в точке О?

Направление

?

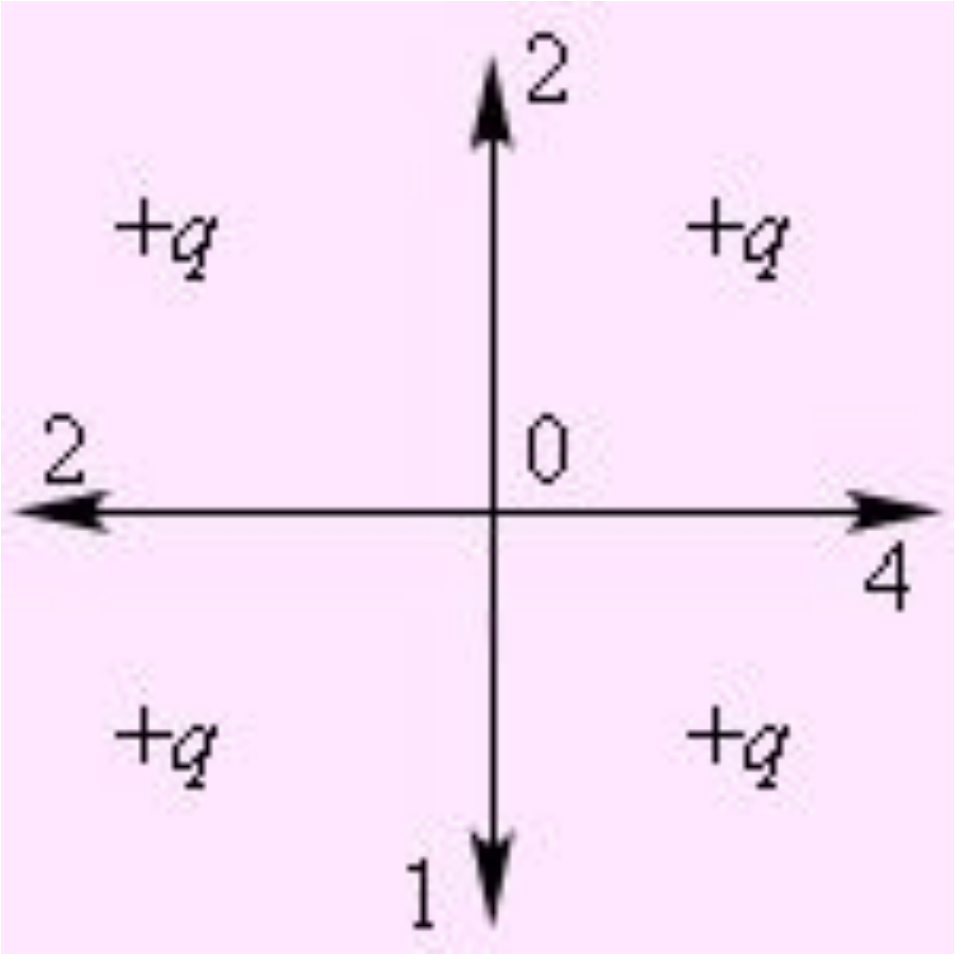

Каково направление вектора напряженности электрического поля, созданного равными по модулю зарядами в точке О?

Напряженность в точке О равна нулю

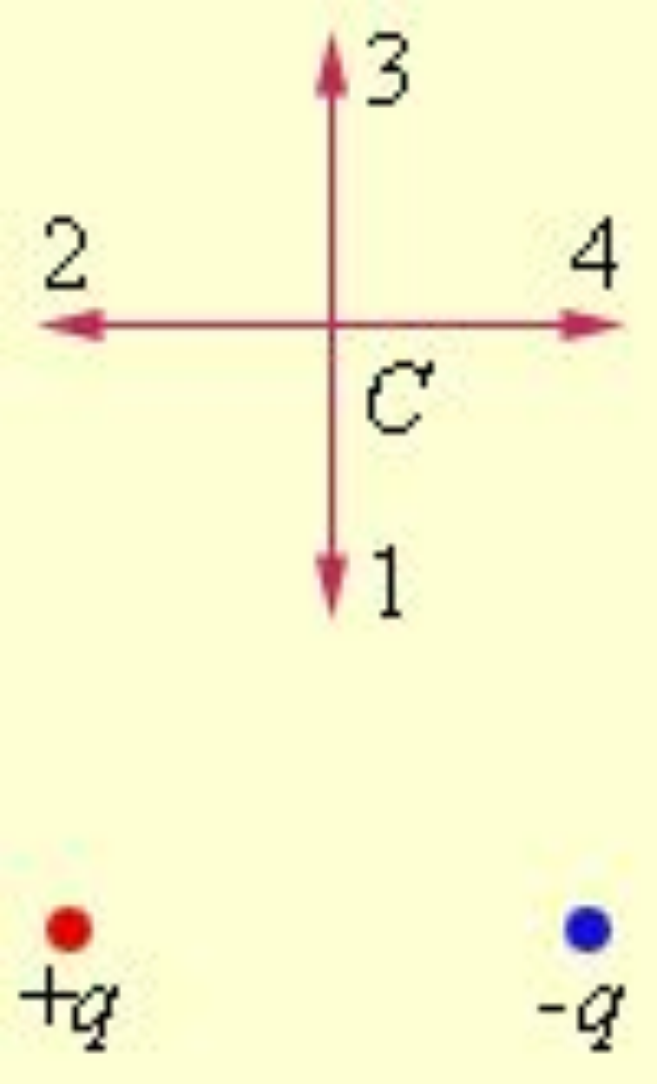

Какая стрелка на рисунке указывает направление вектора напряженности электрического поля двух одинаковых по модулю разноименных точечных зарядов +q и –q в точке С?

Стрелка 4

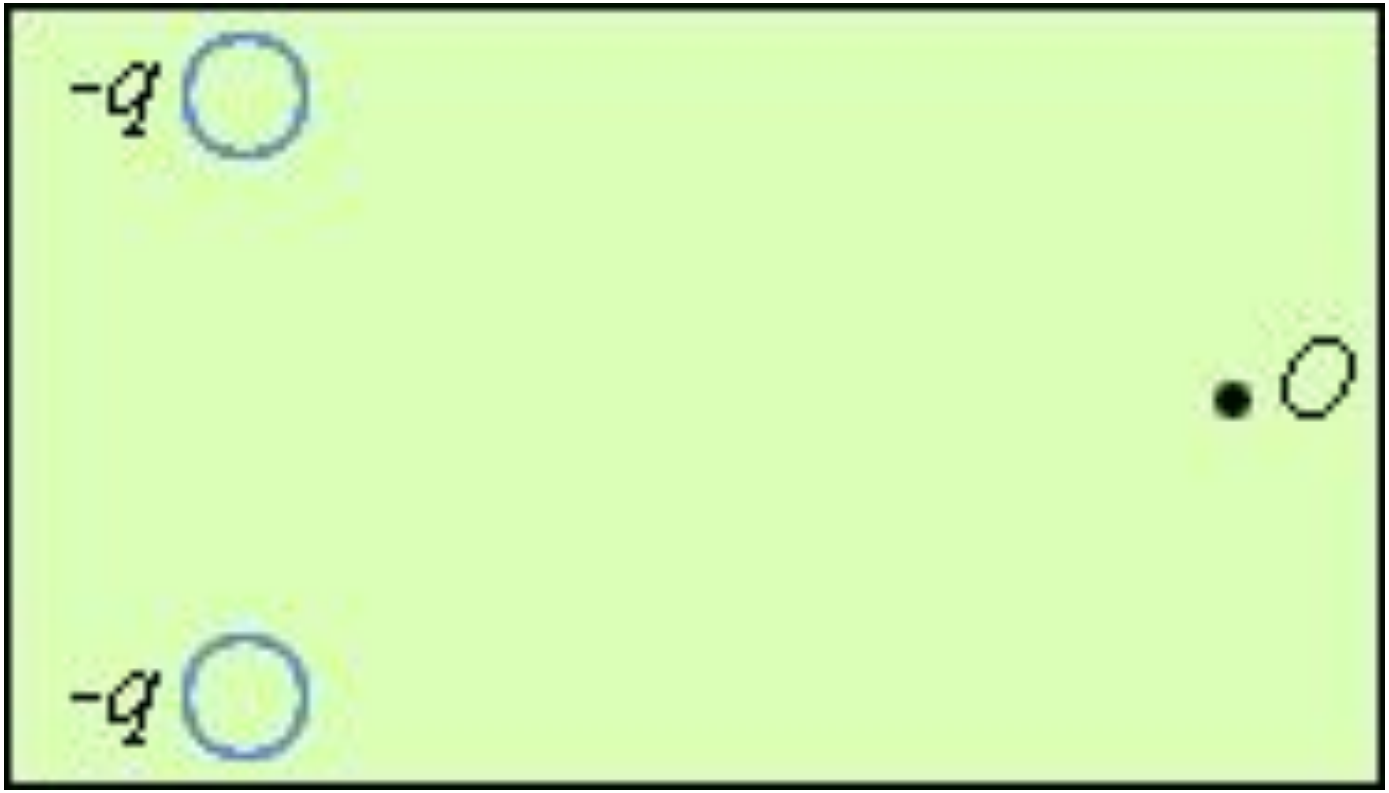

Какое направление в точке О имеет вектор напряженности электрического поля созданного двумя одноименными отрицательными зарядами?

←

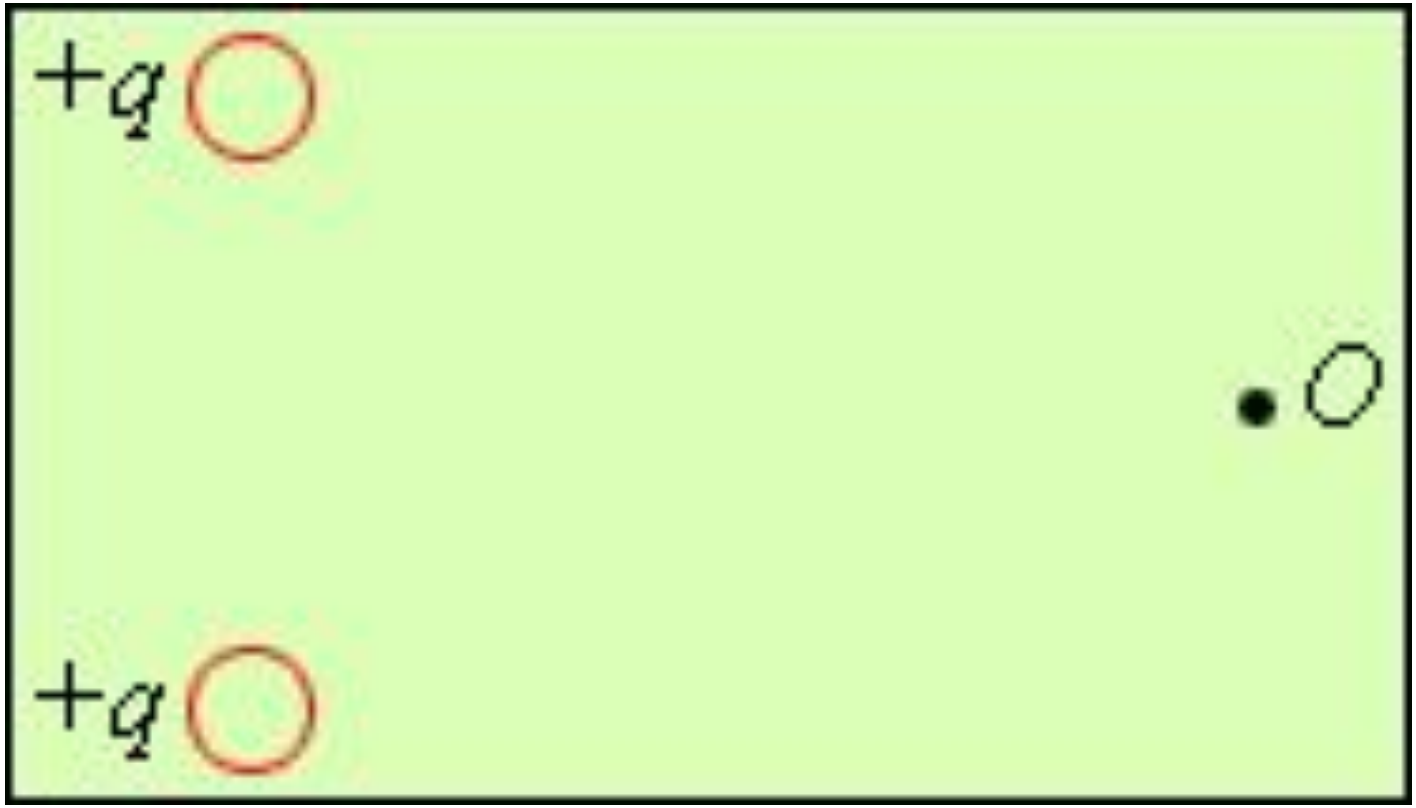

Какое направление в точке О имеет вектор напряженности электрического поля созданного двумя одноименными положительными зарядами?

→

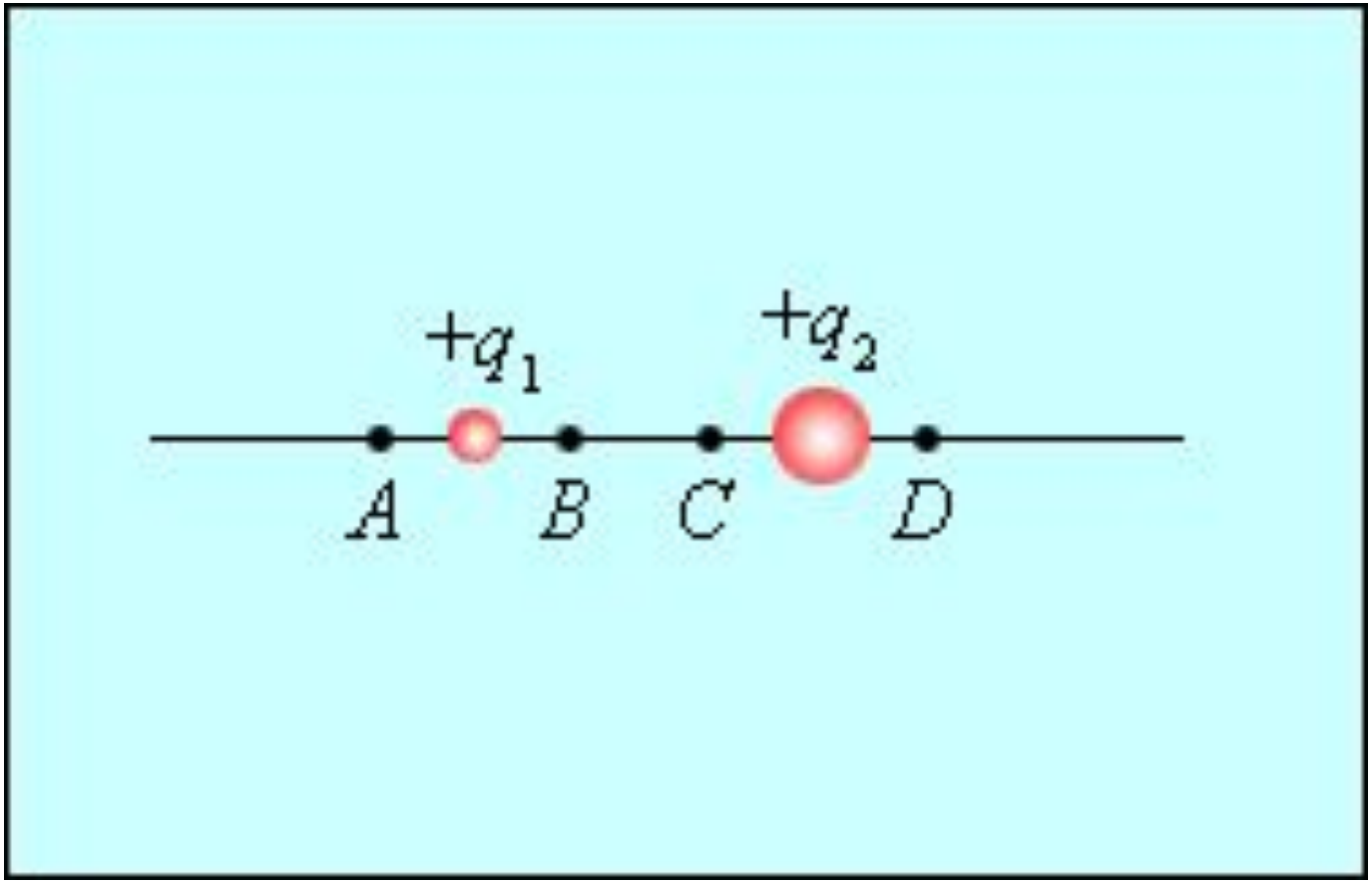

Электростатическое поле создается системой двух шаров с зарядами $q_1 = +q$ и $q_2 = +4q$ соответственно. Укажите точку, в которой напряженность поля может быть нулевой.

Точка

B

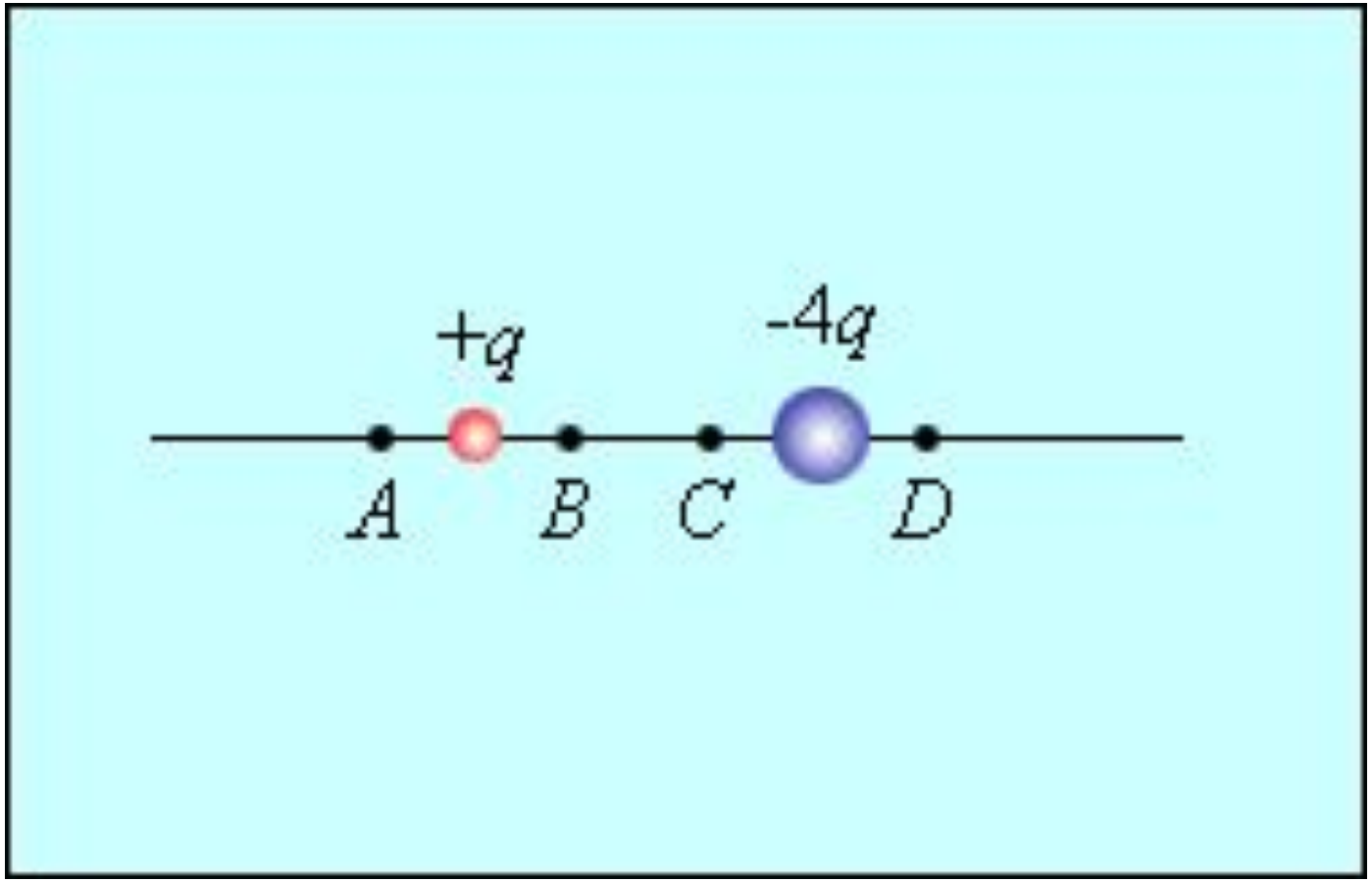

Электростатическое поле создается системой двух шаров с зарядами +q и –4q соответственно. Укажите точку, в которой напряженность поля может быть нулевой.

Точка

A

Список использованных источников

- http://dic.academic.ru/dic.nsf/bse/165606/Максвелл
- http://www.rare-earth-magnets.com/t-michael-faraday.aspx
- http://school-collection.edu.ru/catalog/res/504dd58e-0abd-2e8c-5890-835635186afd/
- http://old.college.ru/physics/courses/op25part2/content/chapter1/section/paragraph2/theory.html