ЧИСЛОВЫЕ ФУНКЦИИ

1. Что такое функция?

2. Способы задания функции

3. Свойства функций

1. Что такое функция?

Пусть даны две переменные **x** и **y**. Говорят, что переменная y является функцией от переменной **x**, если задана такая зависимость между этими переменными, которая позволяет для каждого значения **x** однозначно определить значение **y**.

Обозначение: $y=f(x)$

x – независимая переменная
y – зависимая переменная

Область определения функции (D(f)) – это все значения, которые может принимать независимая переменная (x)

Множество значений функции(E(f)) – это все значения, которые может принимать зависимая переменная (y)

Пример

Для каждой функции найти *D(f)* и *E(f)*

$$1.\ y = x^2$$

$$2.\ y = \sqrt{x}$$

$$3.\ y = \frac{2}{x+1}$$

$$4.\ y = 4x + 5$$

Ответы:

$$1.\ D(f) = (-\infty;+\infty)$$

$$E(f) = [0;+\infty)$$

$$2.\ D(f) = [0;+\infty)$$

$$E(f) = [0;+\infty)$$

$$3.\ D(f) = (-\infty;-1)\cup(-1;+\infty)$$

$$E(f) = (-\infty;0)\cup(0;+\infty)$$

$$4.\ D(f) = (-\infty;+\infty)$$

$$E(f) = (-\infty;+\infty)$$

№ 7.25

$$f(x) = -3x + 2$$

$$f(f(1))$$

а) $f(-x) = -3(-x) + 2 = 3x + 2$

в) 1.*Найдем* $f(1) = -3 \cdot 1 + 2 = -1$

2.*Найдем* $f(f(1)) = f(-1) = -3 \cdot (-1) + 2 = 5$

2. Способы задания функции

1. Аналитический

2. Графический

3. Табличный

Решение задач:

№ 7.12 а) б)

№ 7.13 а) б)

№ 7.15 а) б)

№ 7.16 а) в)

№ 7. 18 а) в)

№ 7.12

а)

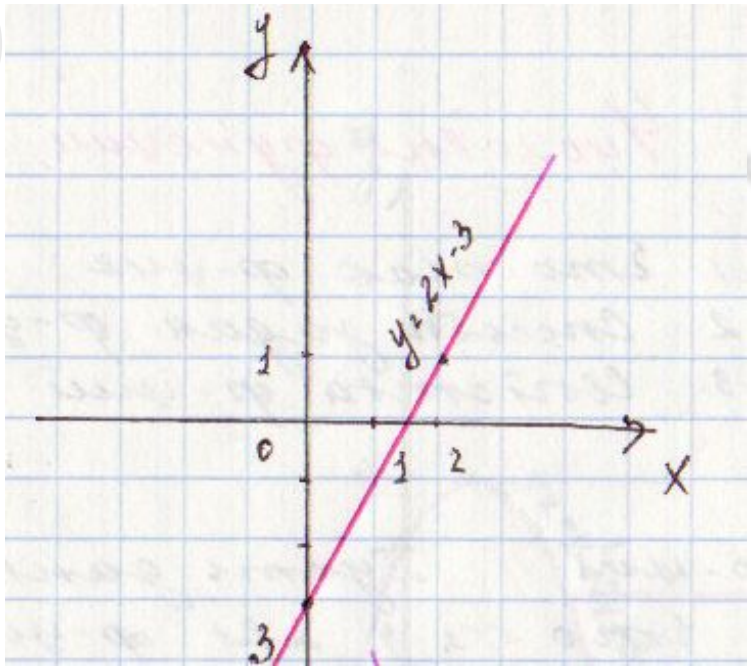

б)

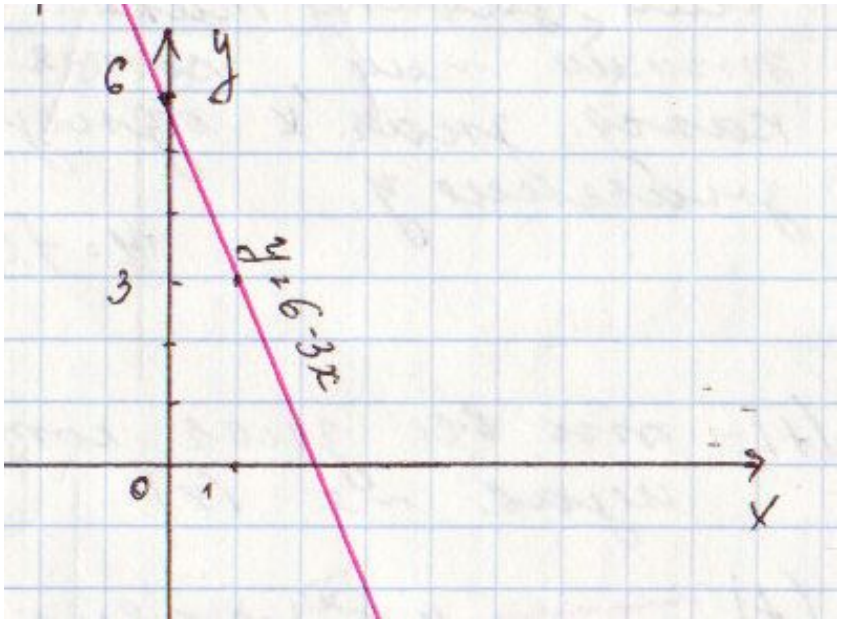

№ 7.13

а)

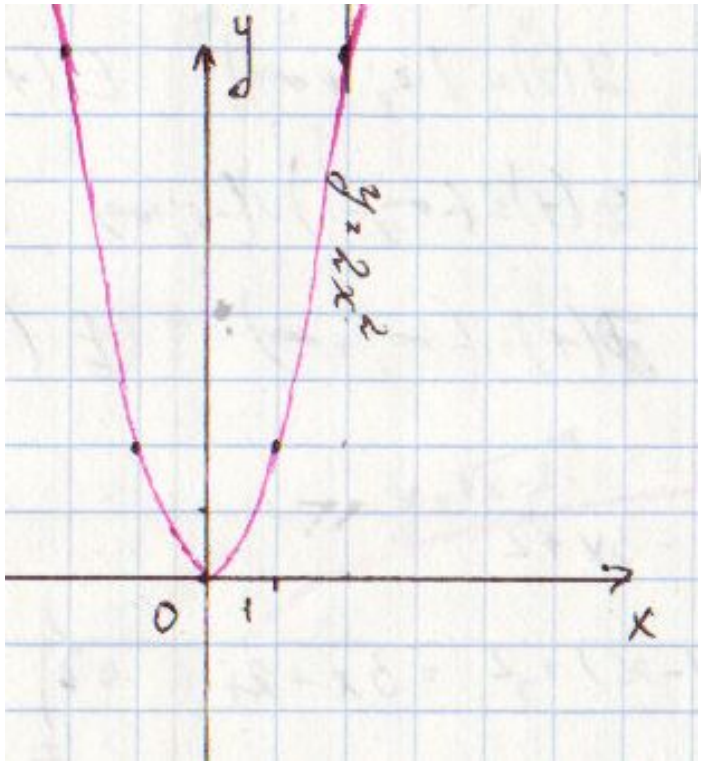

б)

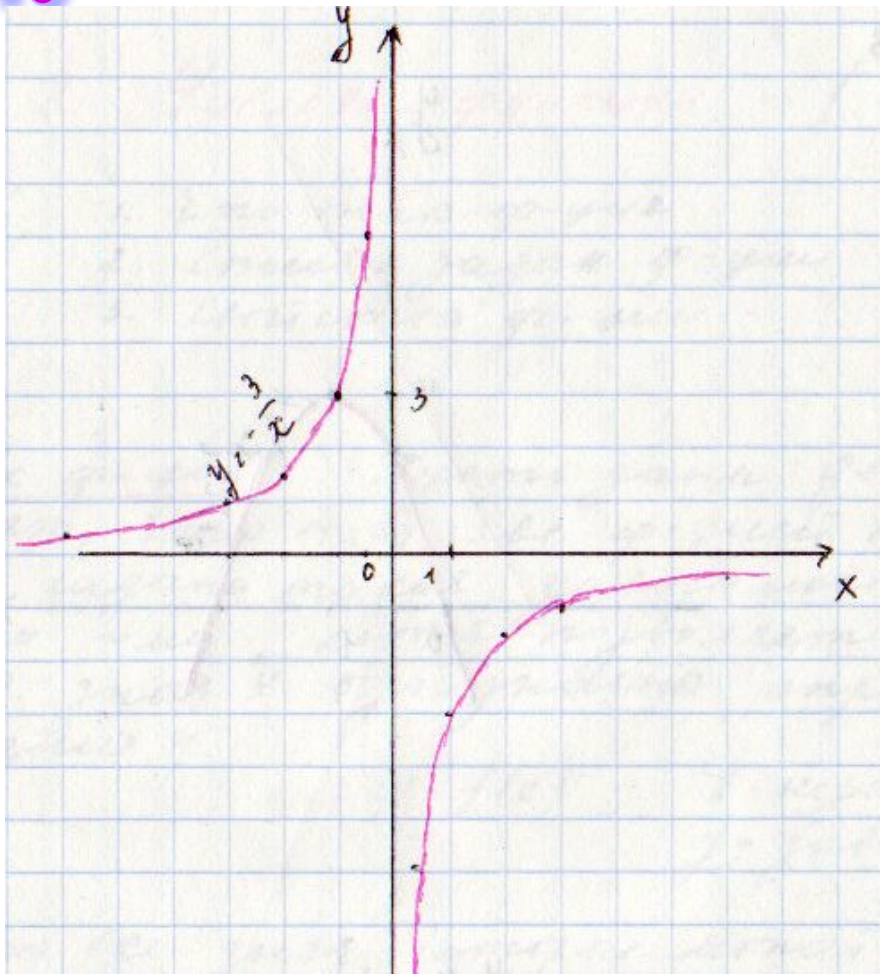

№ 7.15

а)

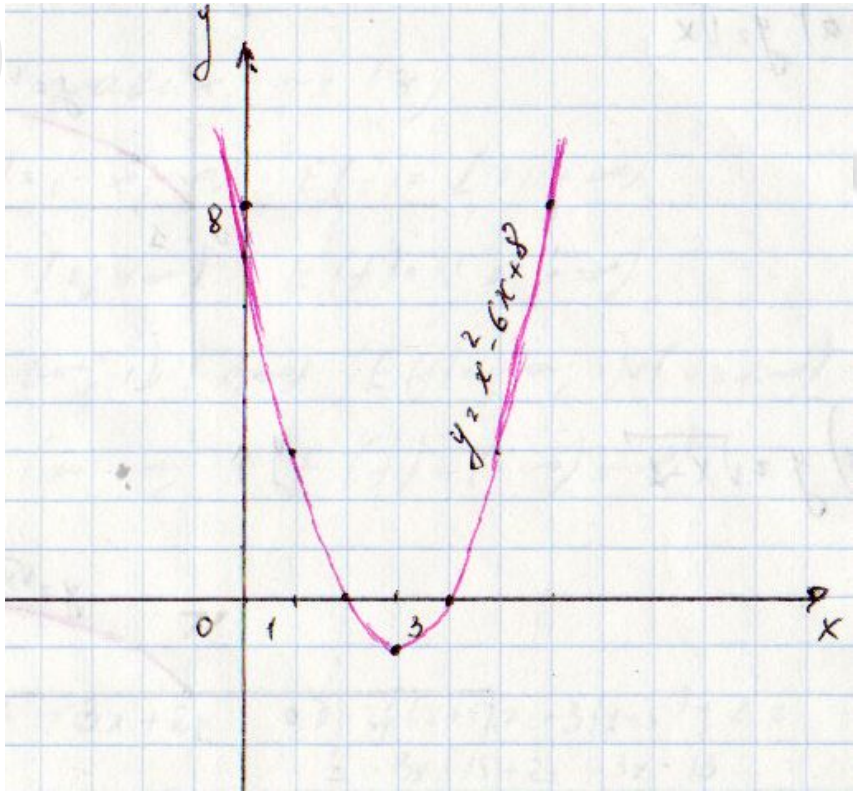

б)

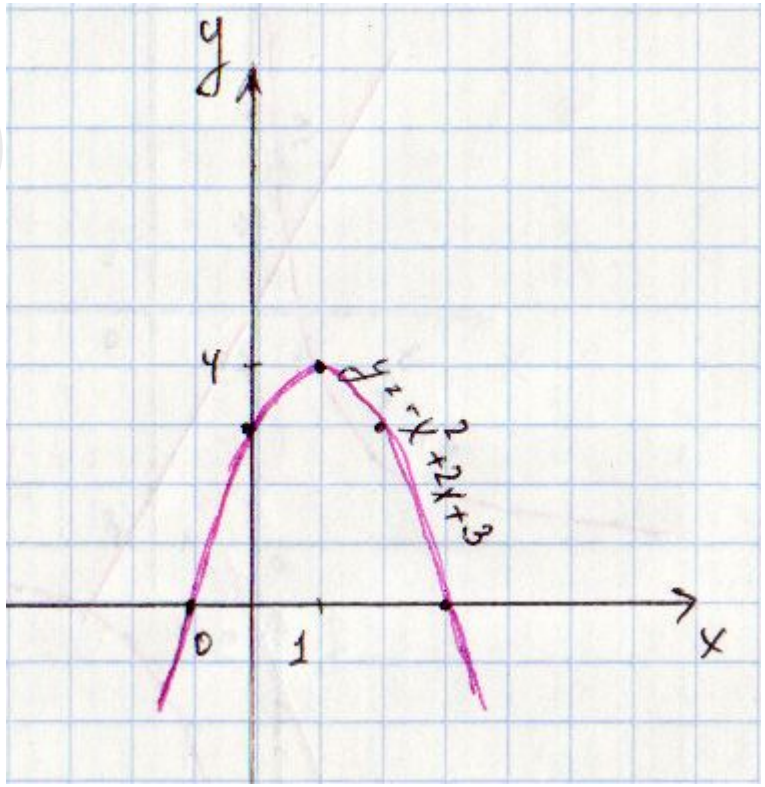

№ 7.16

а)

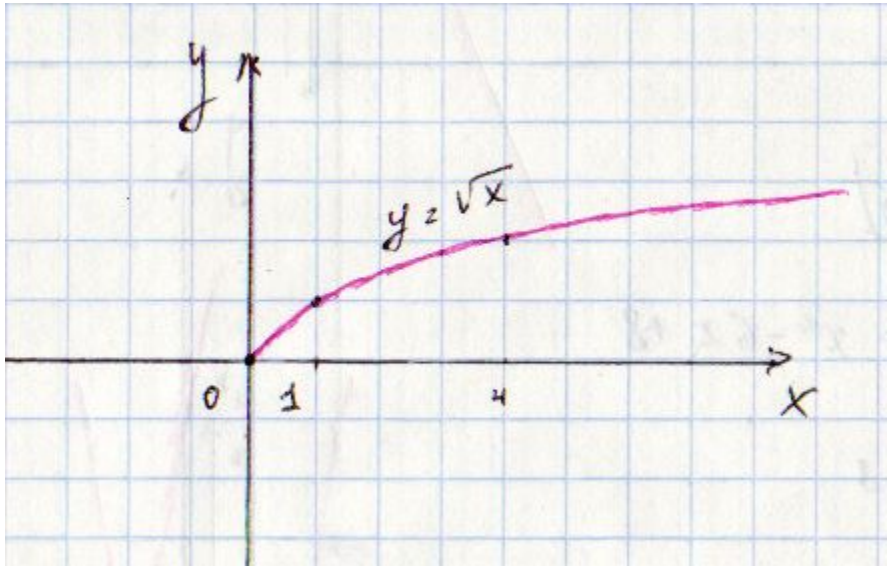

в)

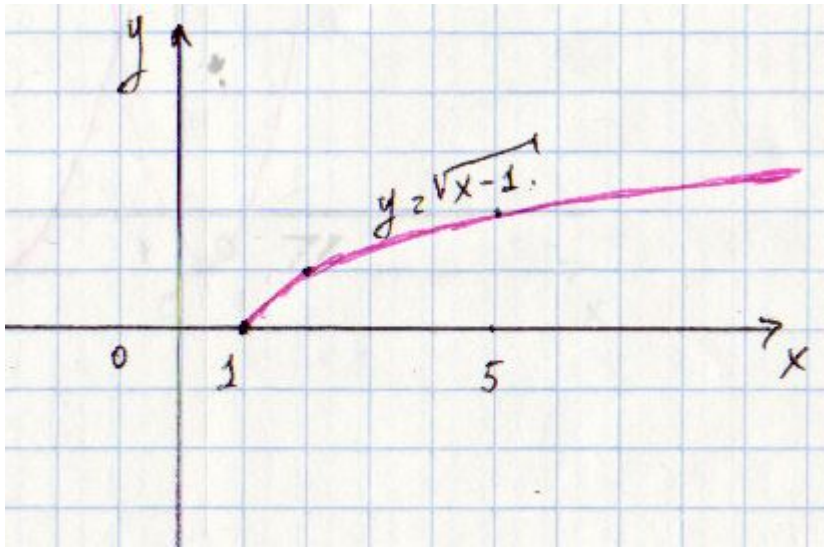

№ 7.18

а)

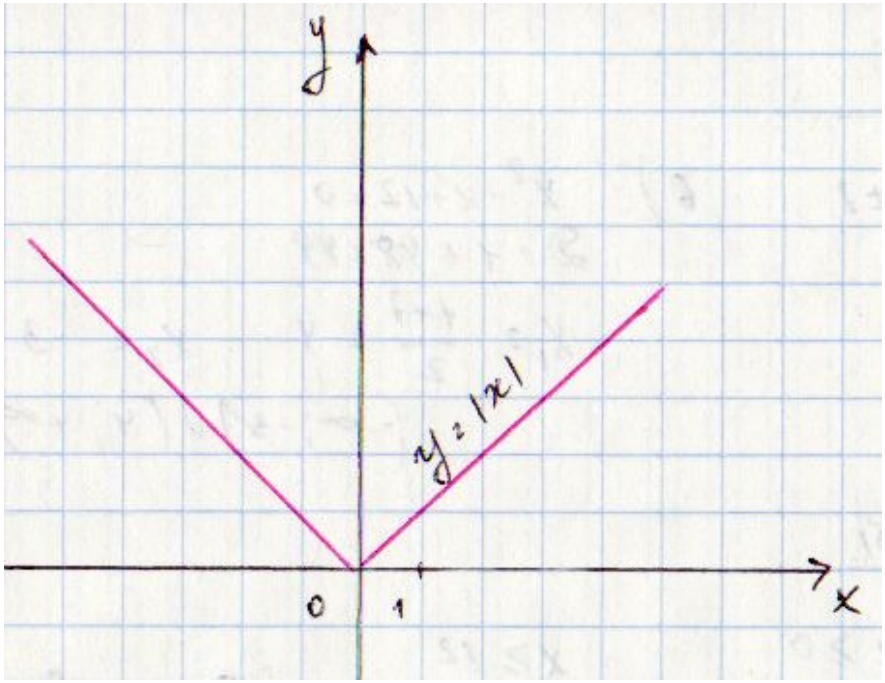

в)

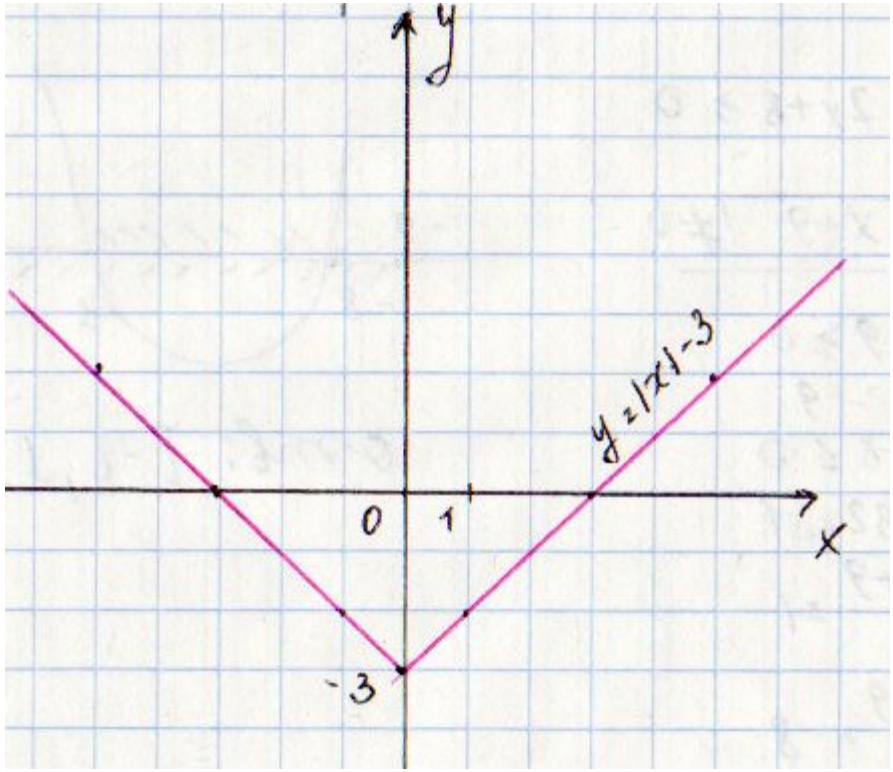