Тема: «Измеряй и сравнивай»

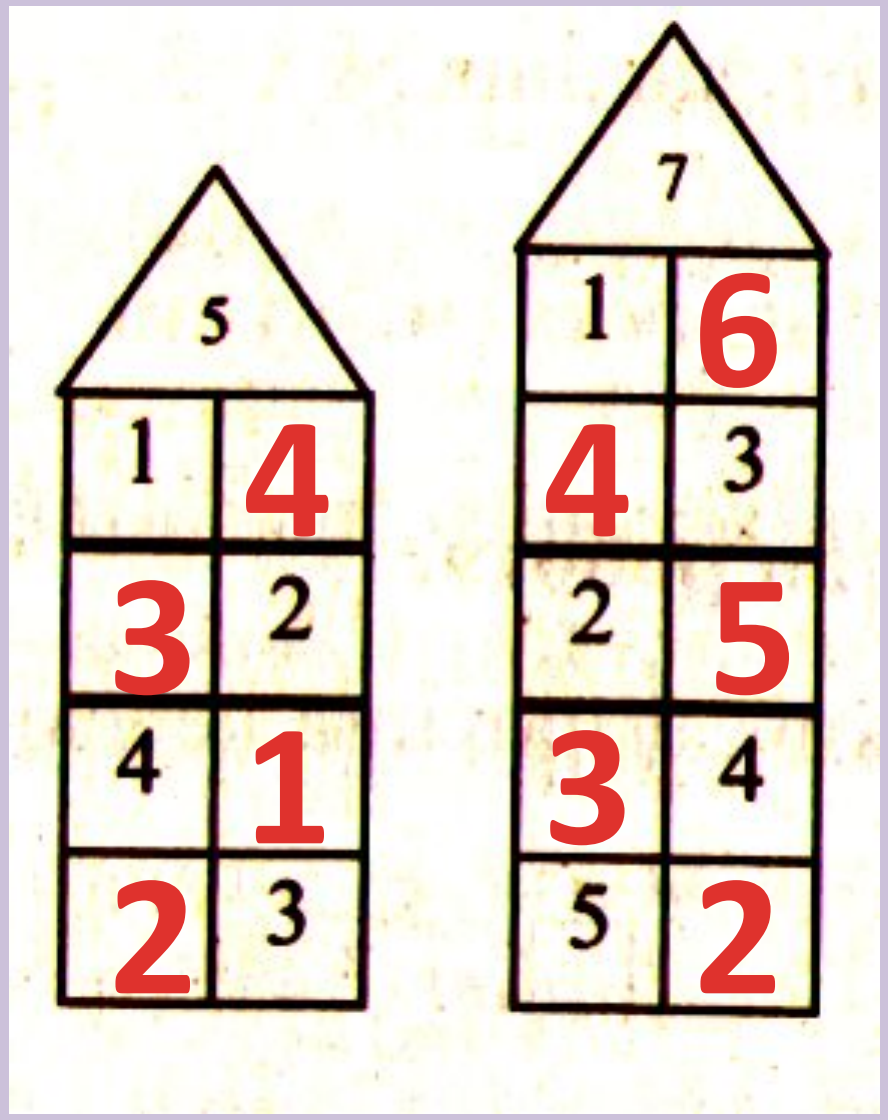

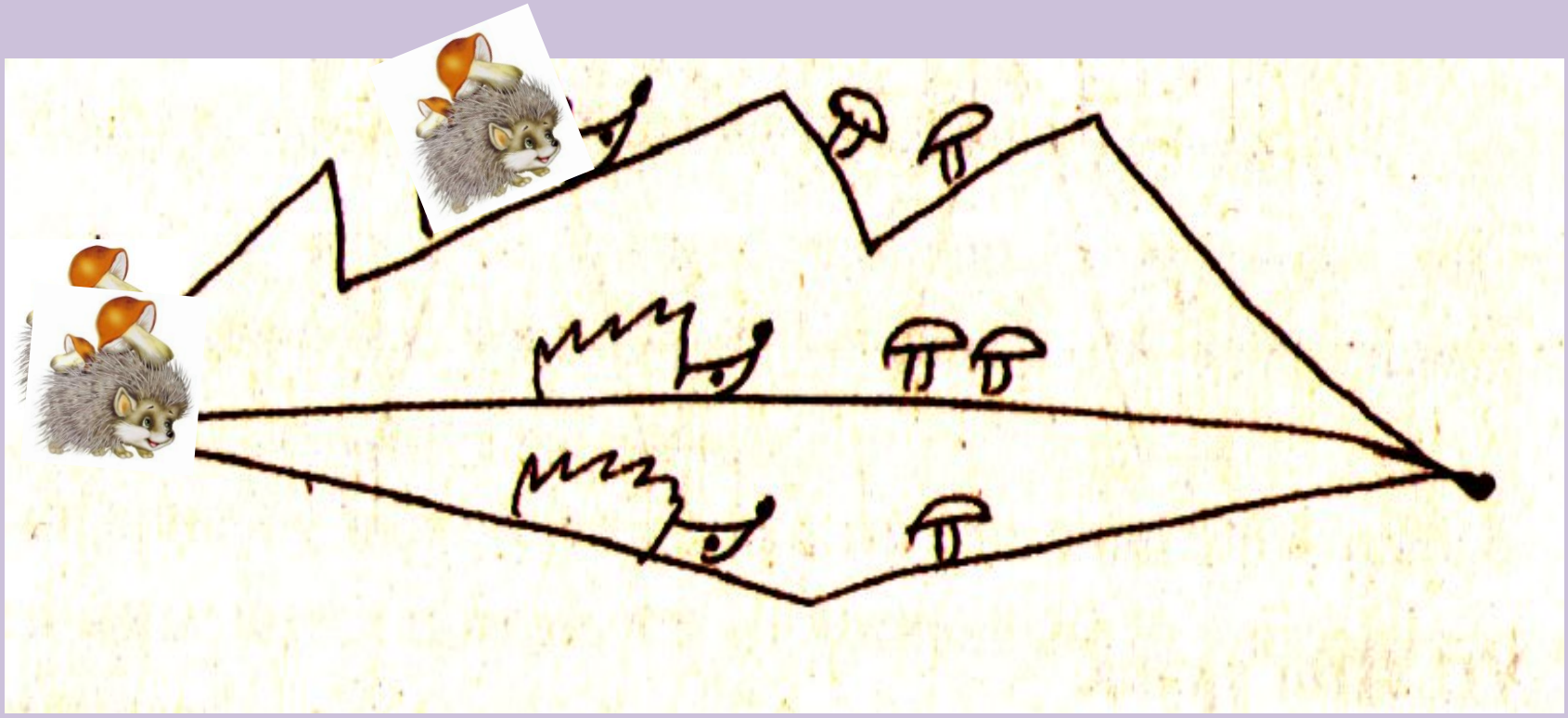

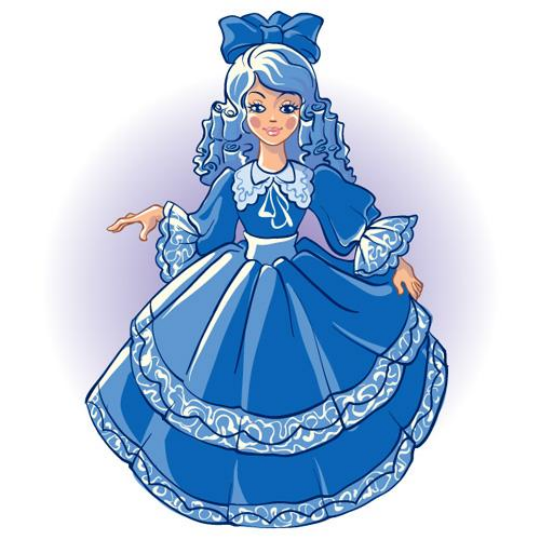

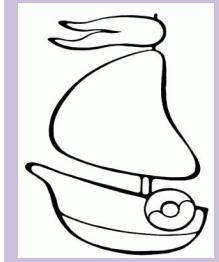

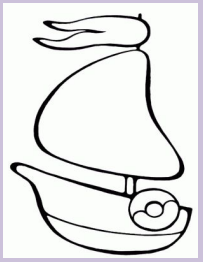

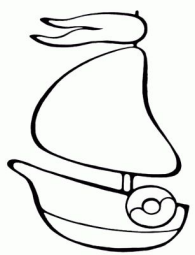

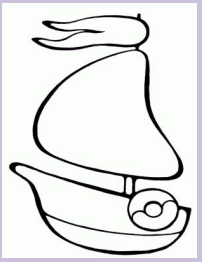

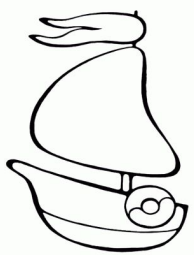

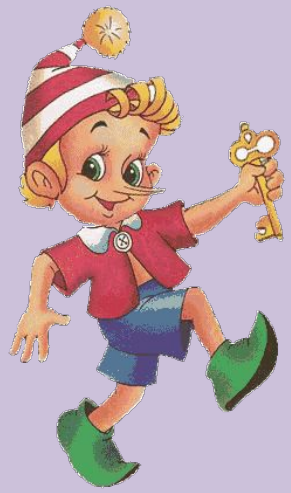

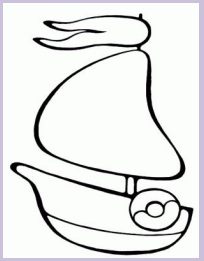

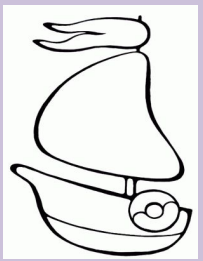

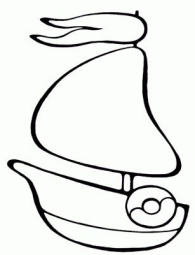

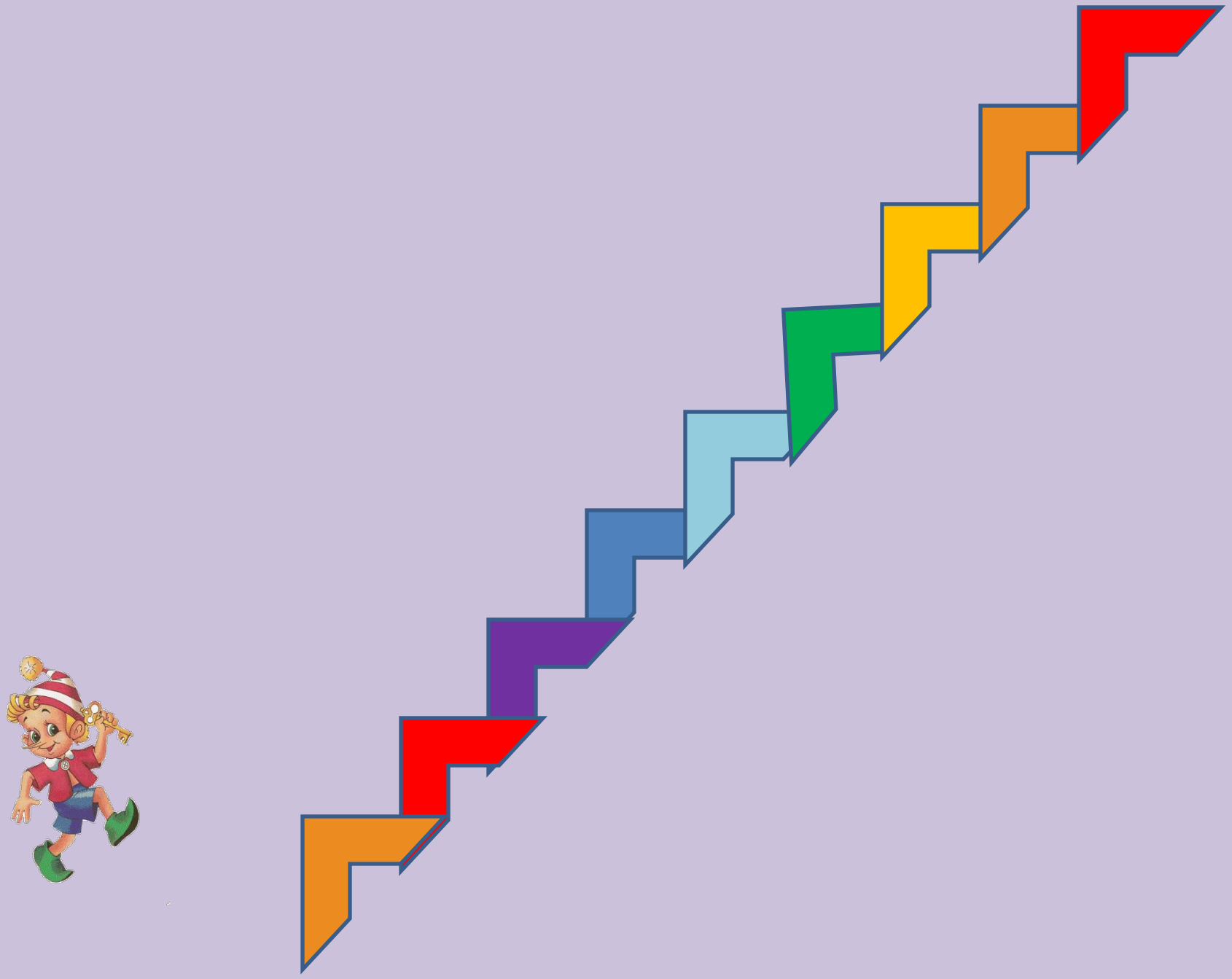

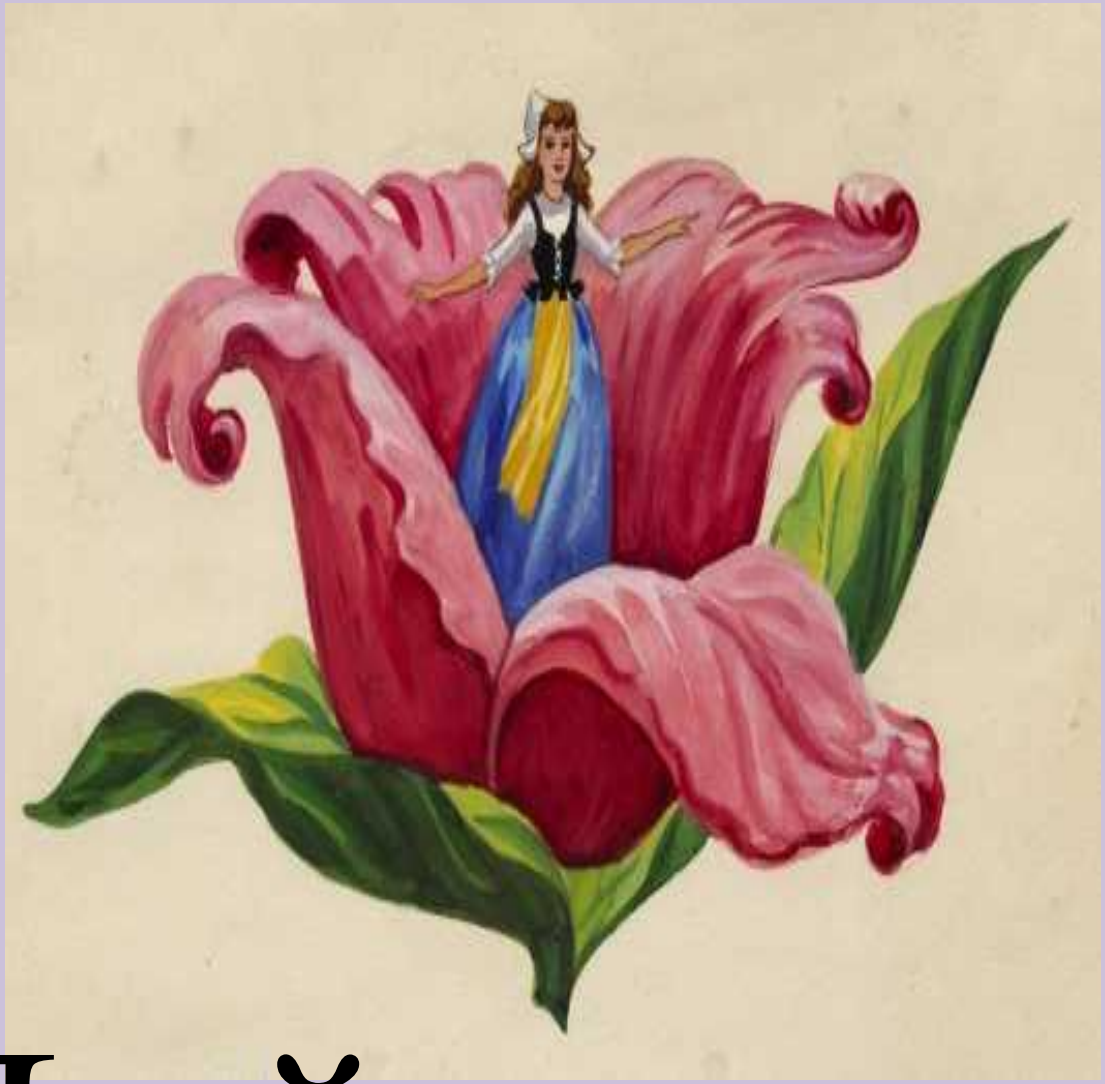

5
1 4
3 2
4 1
2 3
7
1 6
4 3
2 5
3 4
5 2

Дюймовочка

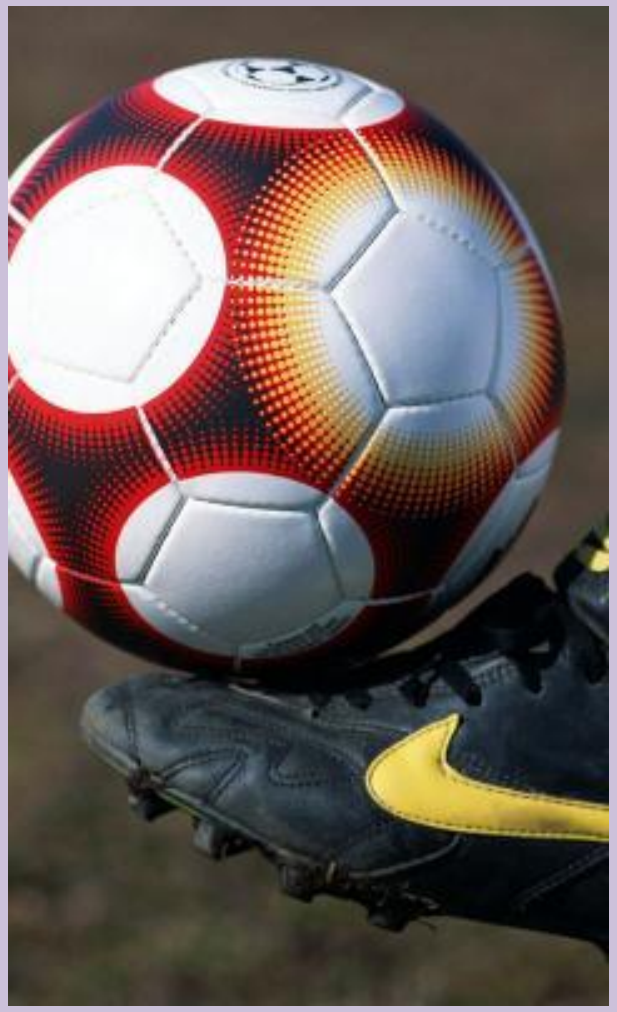

Футбол

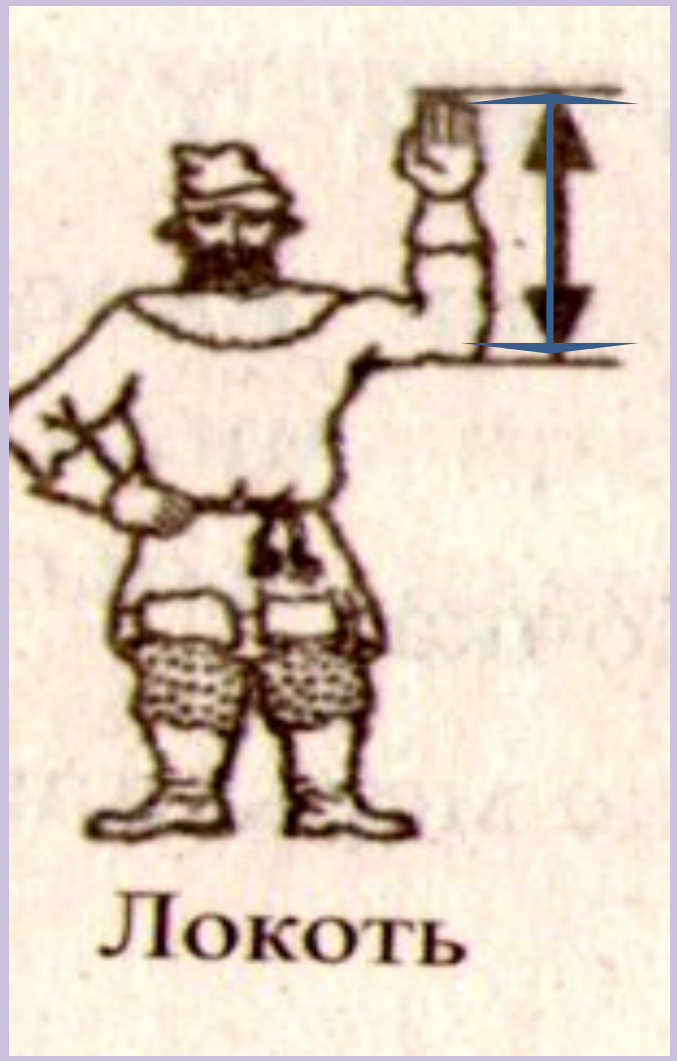
Локоть

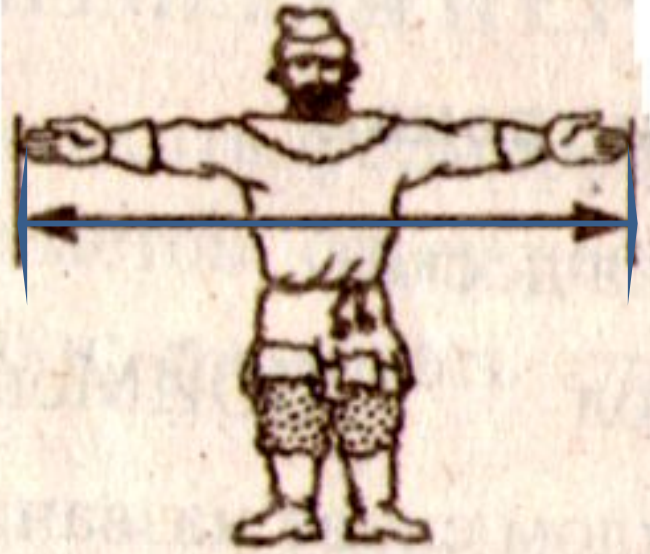

Маховая сажень

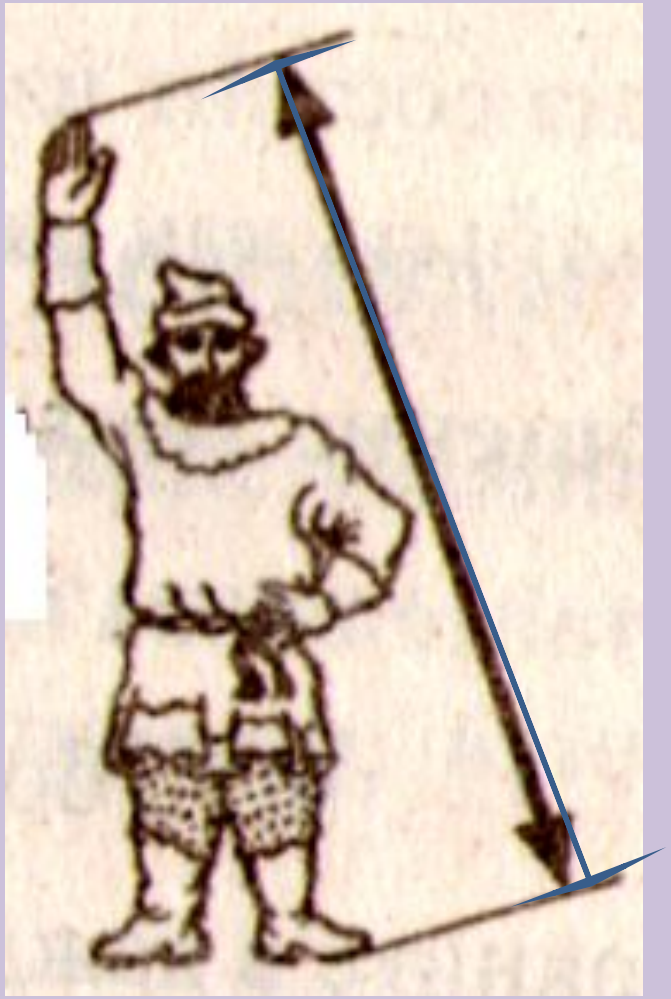

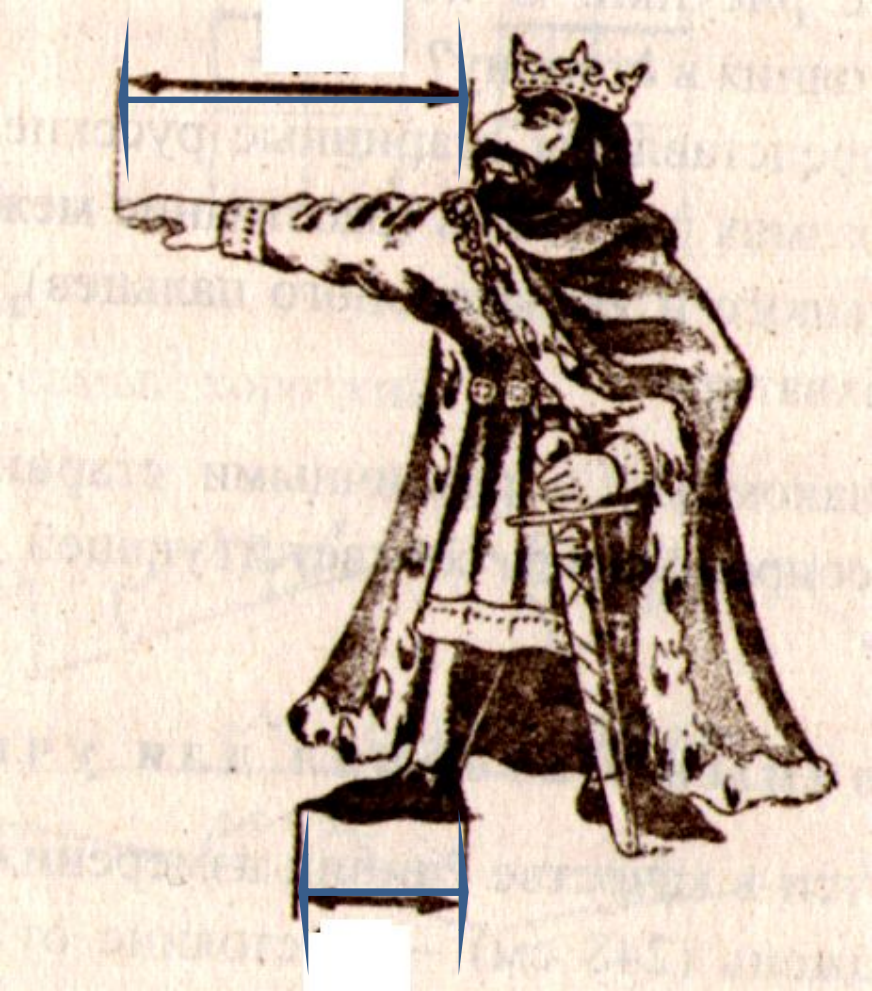

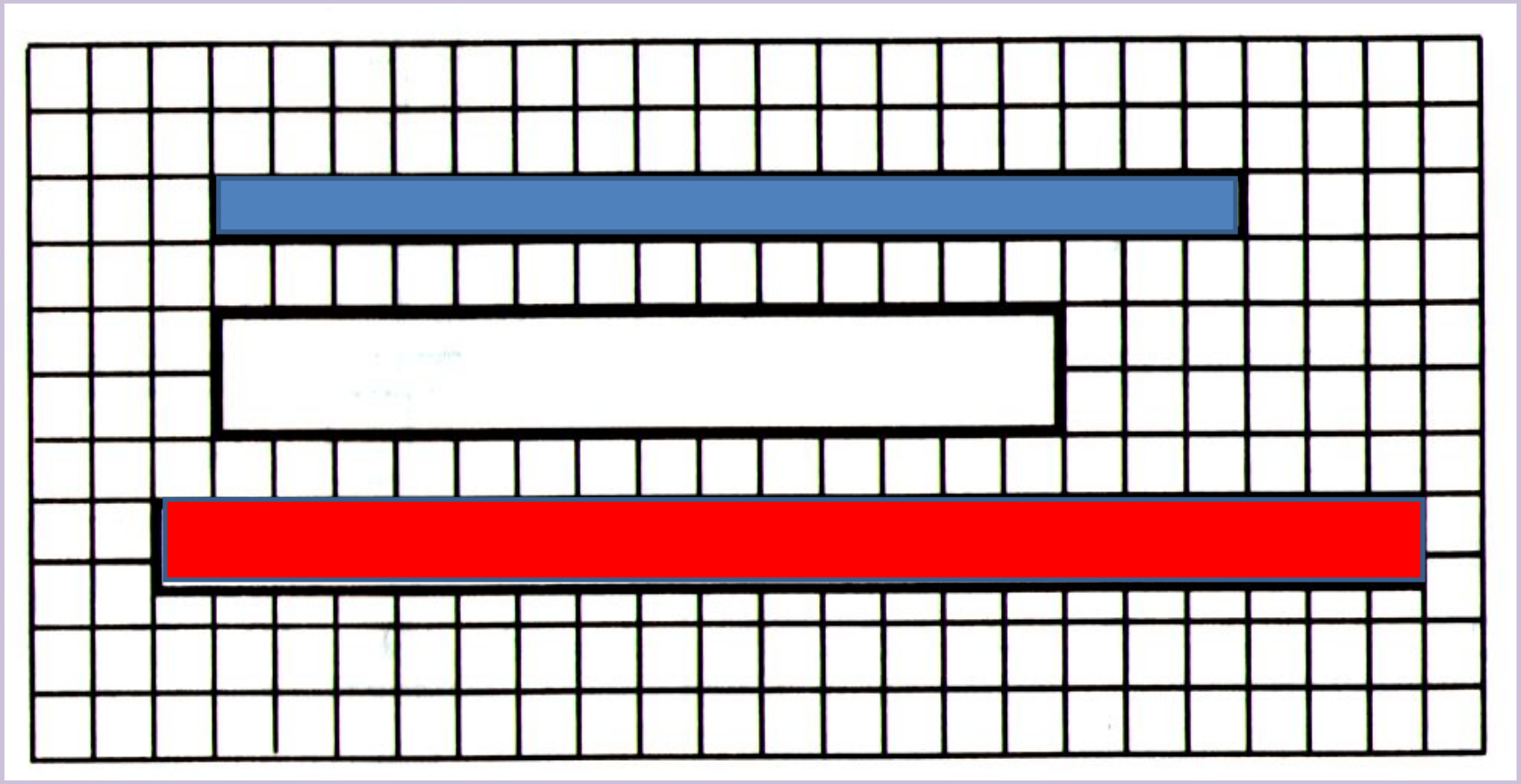

4

1) Раскрась синим цветом самую узкую полоску. На сколько клеток она у́же второй полоски? Запиши: на [3] кл.

2) Раскрась красным цветом самую длинную полоску. На сколько клеток она длиннее синей полоски? Запиши: на [4] кл.

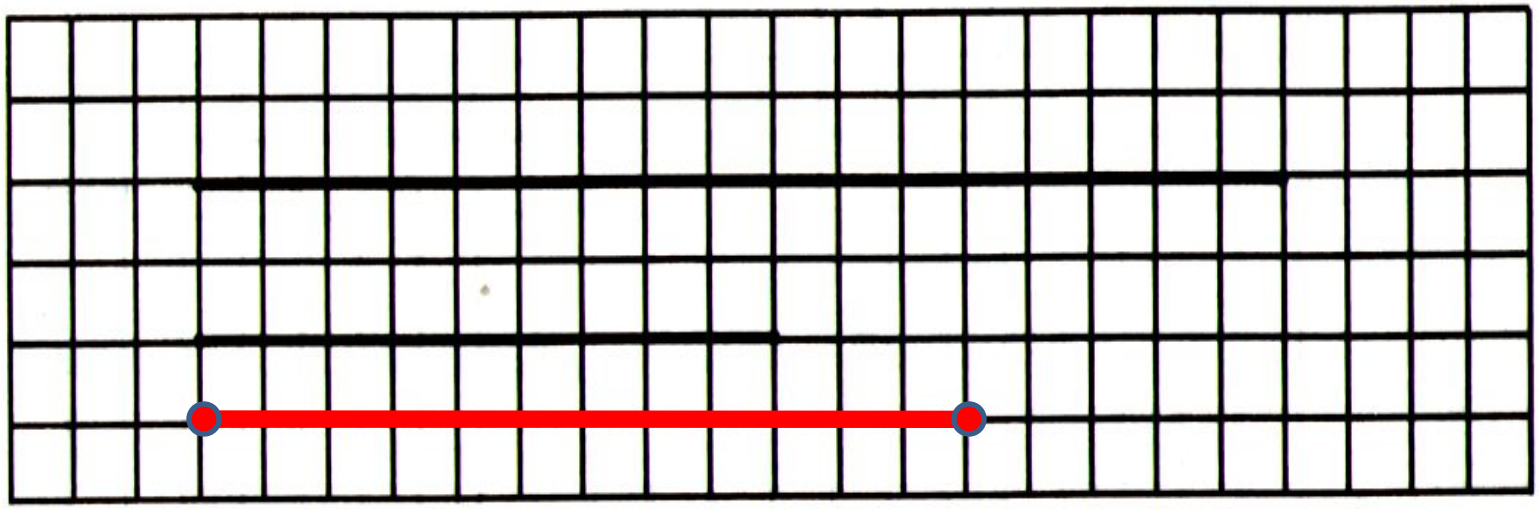

5

Рассмотри длинный и короткий отрезки. Нарисуй третий отрезок длиннее короткого на 3 клетки. Он будет длиннее или короче второго отрезка? Длиннее.

Самостоятельная работа.

Спасибо за внимание