Знания усваиваются только в ходе собственной работы обучаемого с этими знаниями

Л.С. Выготский

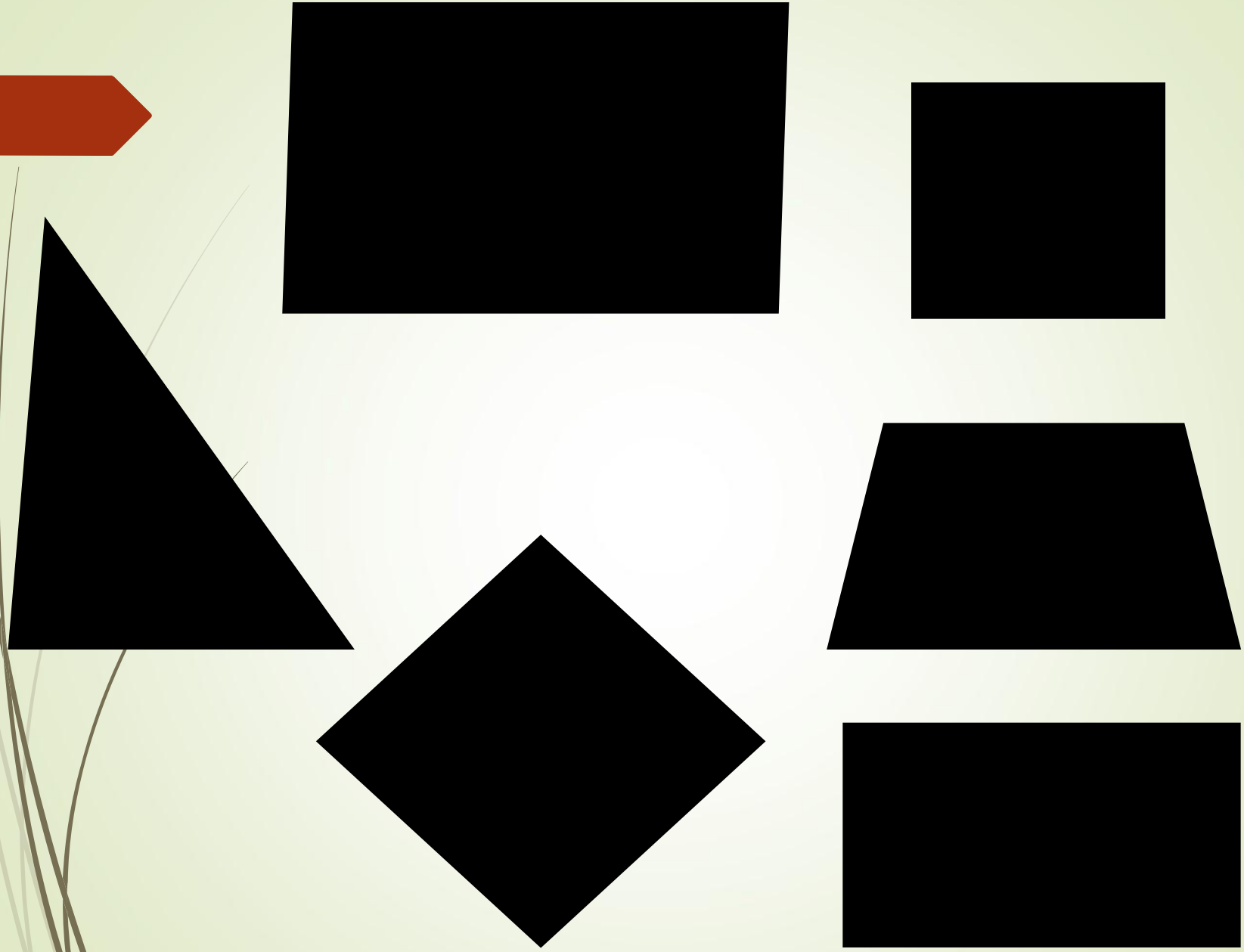

Т=П

З

~~И~~

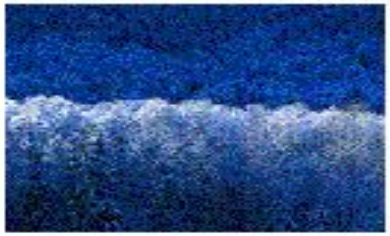

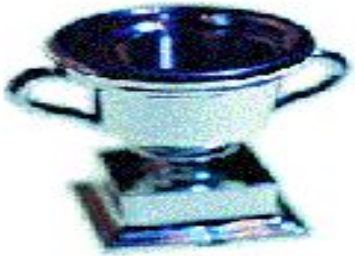

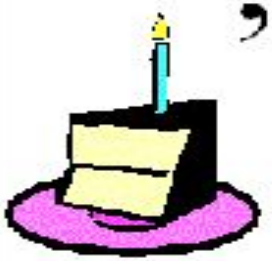

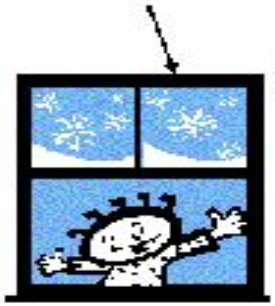

Е=И

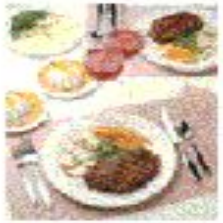

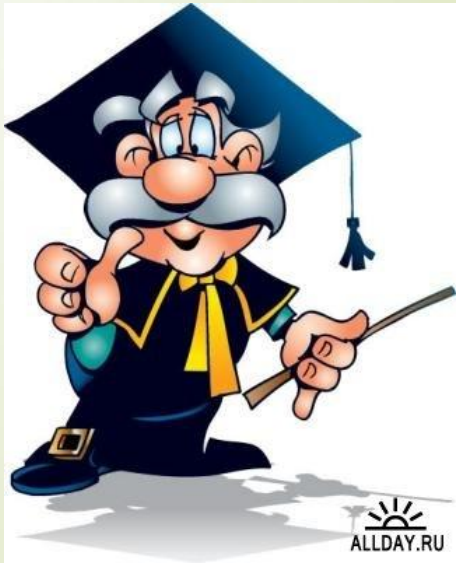

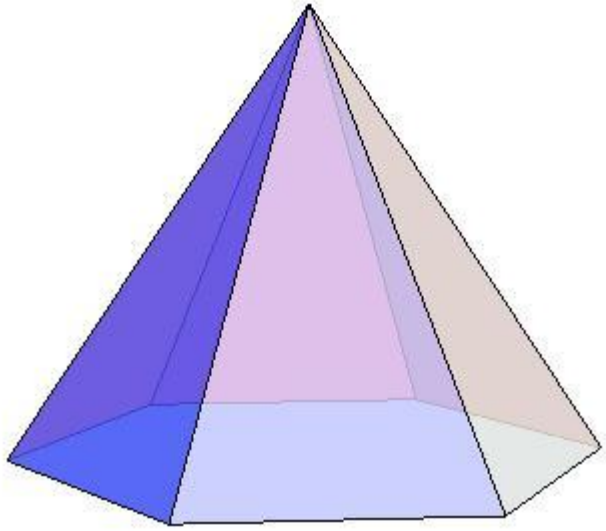

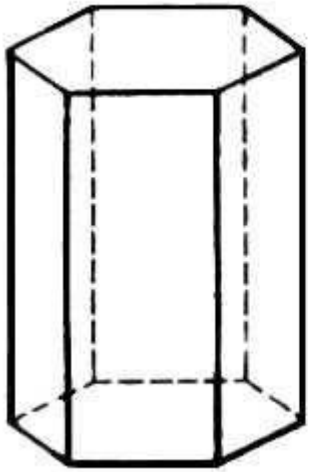

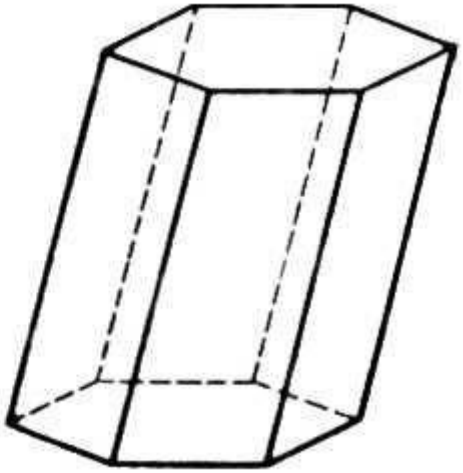

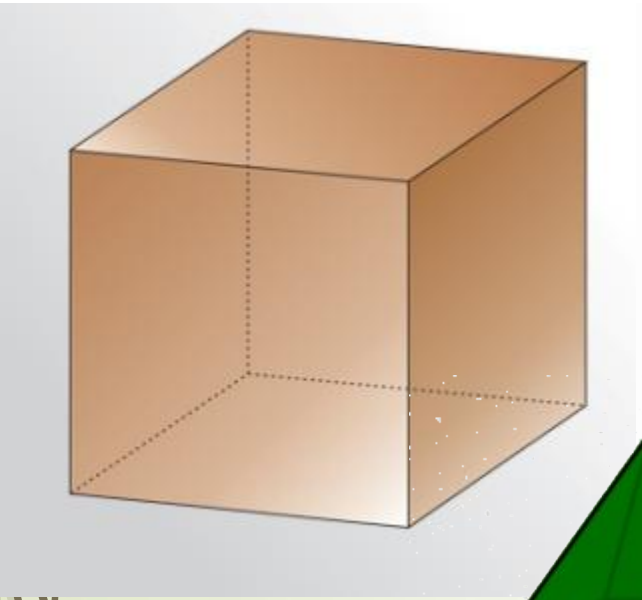

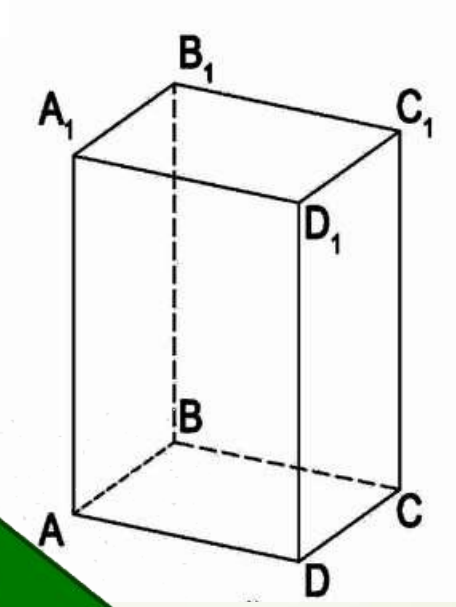
B_1
A_1
C_1
D_1
B
A
C
D

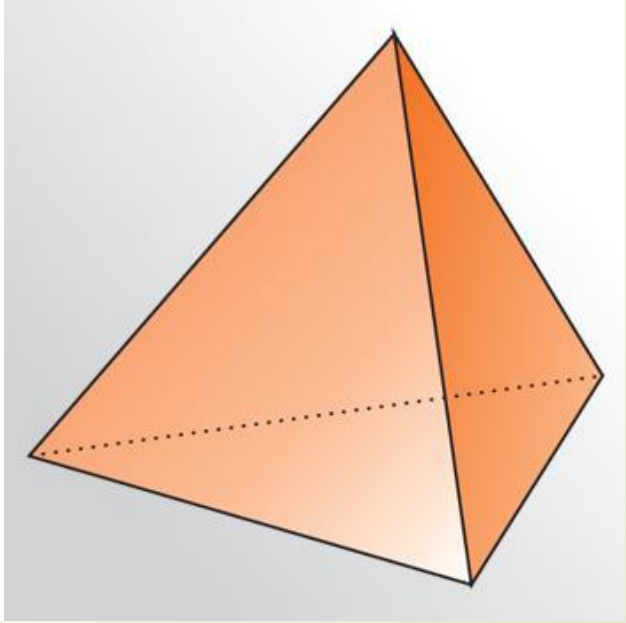

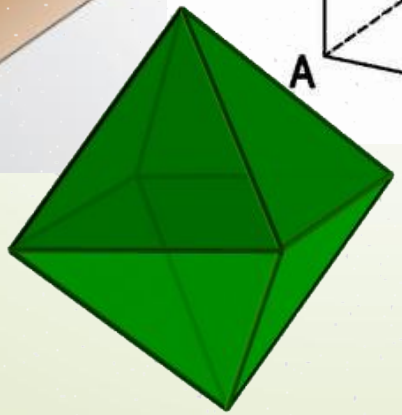

Тела вращения

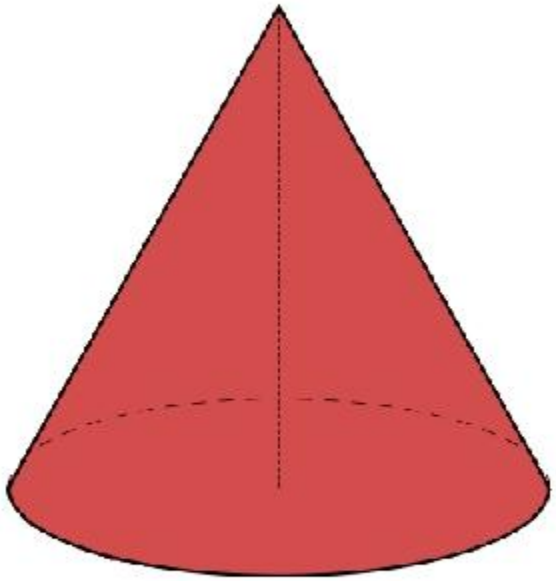

Конус

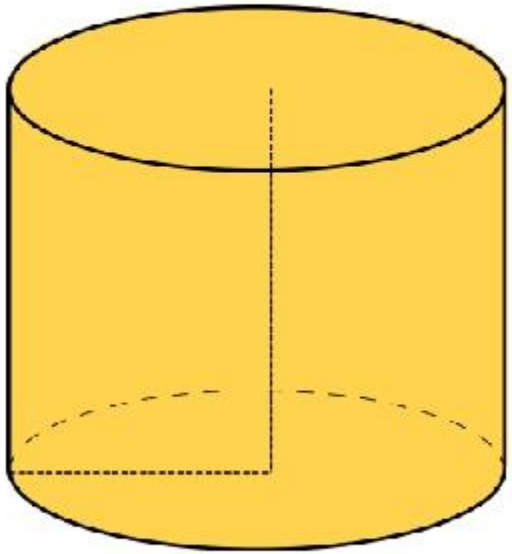

Цилиндр

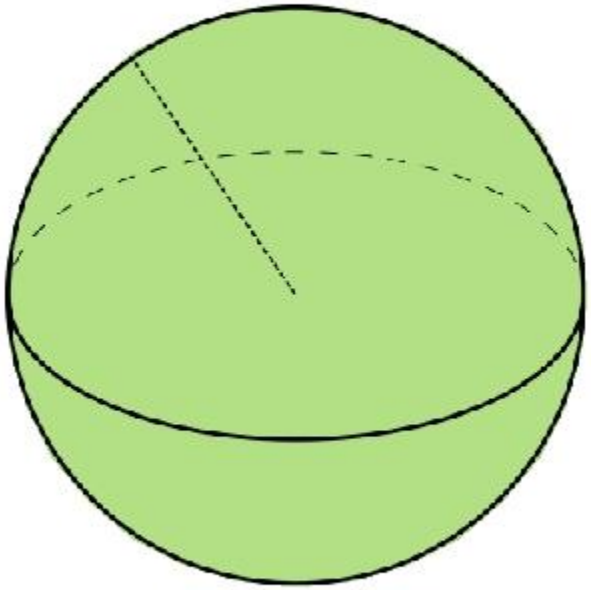

Шар

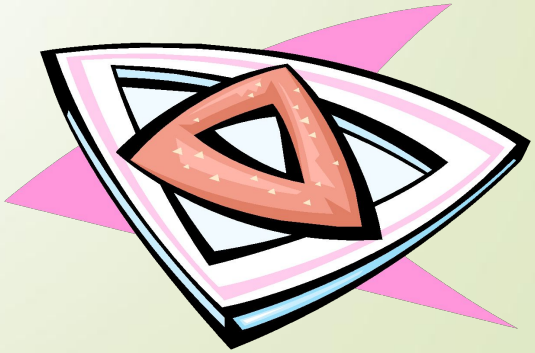

II. Решение задач с практическим содержанием

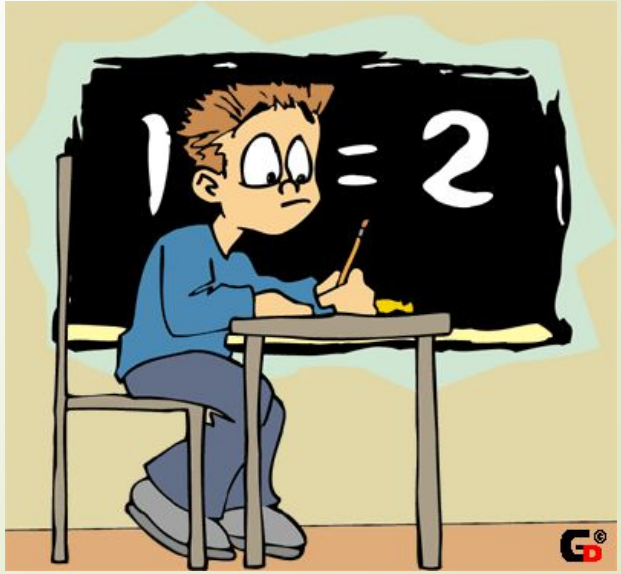

«Служба экспертов санэпидемстанции»

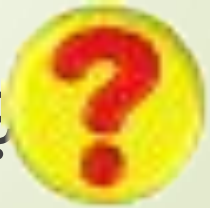

Классное помещение должно быть таким, чтобы на одного учащегося приходилось не менее 6м^3 воздуха. Можно ли в кабинете с параметрами

a = 8,5м, b = 6м, c = 3,6м

заниматься 30 учащимся, не нарушая санитарной нормы?

«Служба метеорологов»

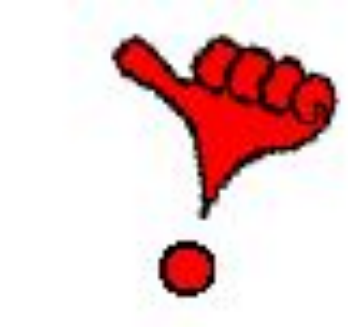

Суточное выпадение осадков составило 20мм. Сколько воды выпало за сутки на квадратную клумбу со стороной 6м?

IV.

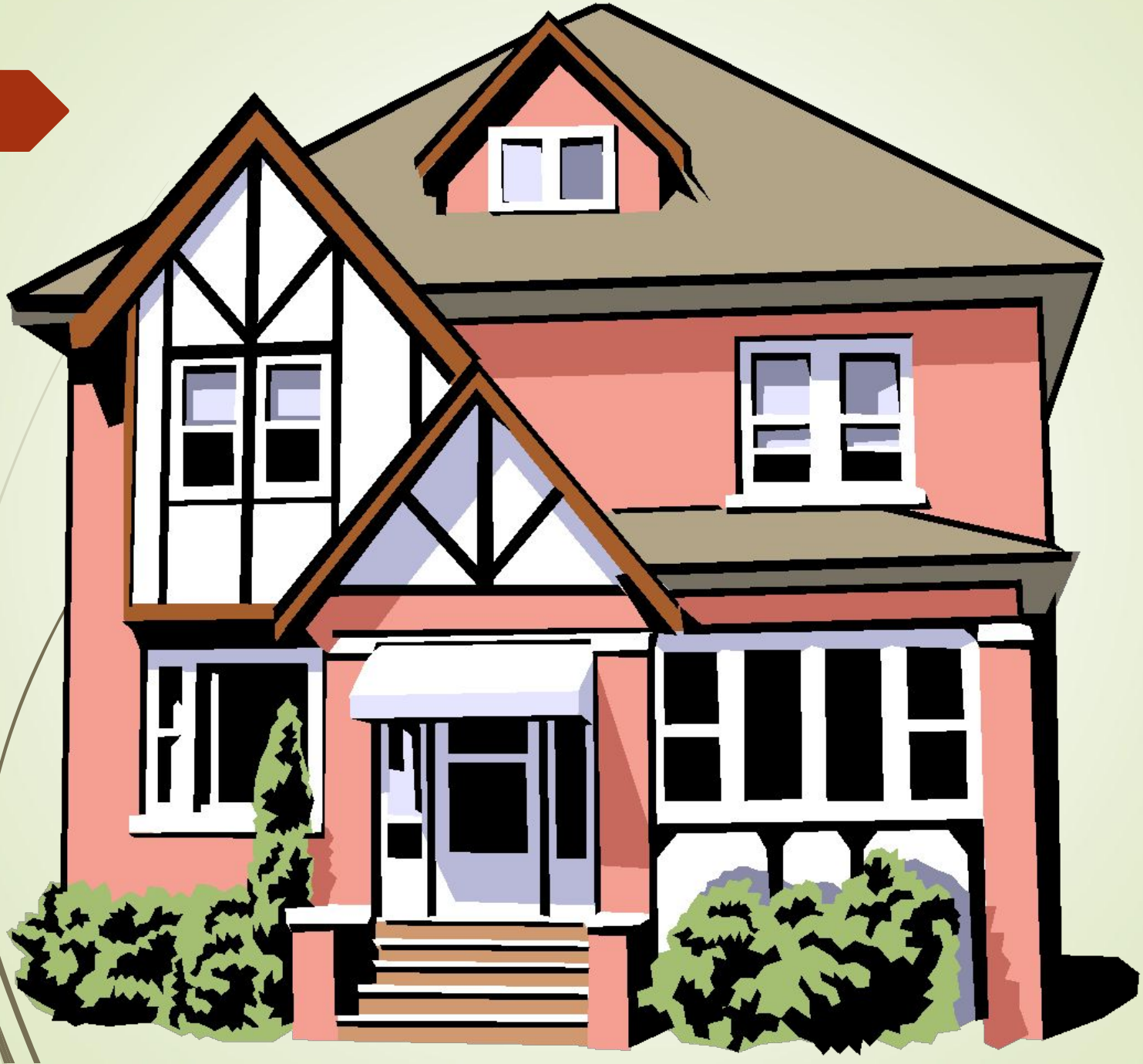

«Тайм - аут» на развитие пространственного воображения

III.

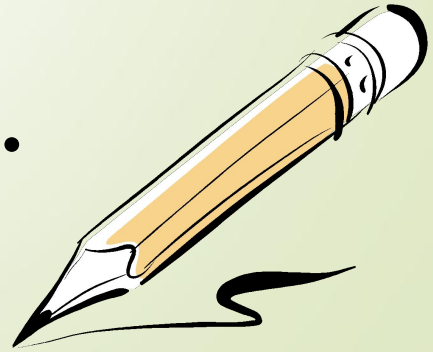

Лабораторно – практическая работа

- **Нарисуйте прямоугольный параллелепипед;**
- **Сделайте необходимые измерения;**
- **Вычислите объем фигуры.**

III. Лабораторно-практическая работа

- **Сколько воздуха в нашем классе?**

Домашнее задание

Тренировочные задания блока В 8 (ЕГЭ)

- сегодня я повторил…
- было интересно…
- было трудно…
- я понял, что…
- теперь я могу…
- я приобрел…
- я научился…
- у меня получилось …
- я смог…
- меня удивило…
- урок дал мне для жизни…

- Спасибо за урок!