Тема урока:
Осевая симметрия

Симметрия – красота, гармония.

- Термин «гармония» в переводе с греческого означает «соразмерность, одинаковость в расположении частей.»

Герман Вейль

- «Симметрия является той единицей, с помощью, которой человек веками пытается создать порядок, красоту, совершенство».

Построение точки , симметричной данной относительно прямой.

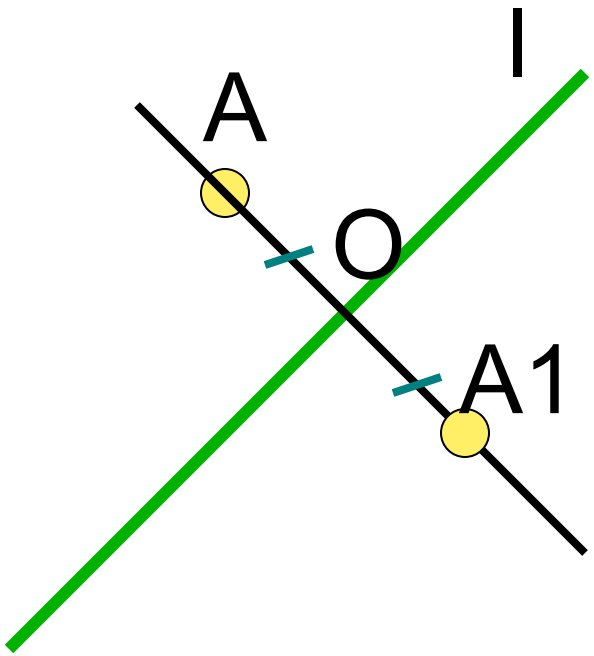

1.Из точки А опускаем перпендикуляр на прямую l .

2.Продолжаем его по другую сторону от прямой l .

3.Откладываем на перпендикуляре по другую сторону прямой l расстояние ,равное длине отрезка АО.

4.Отмечаем точку А1.

Примеры симметричных фигур.

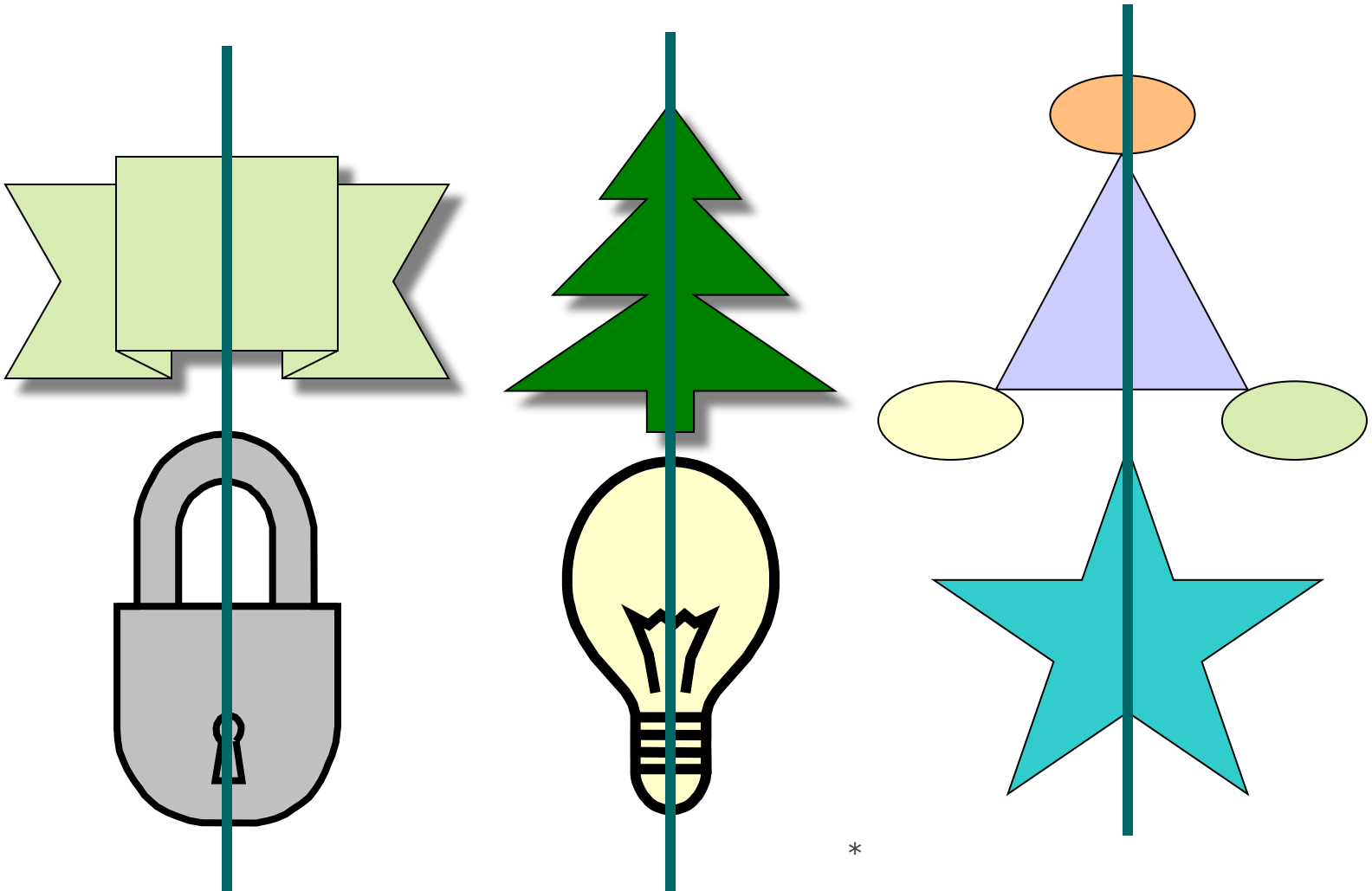

Определите сколько осей симметрии имеет каждая из фигур :

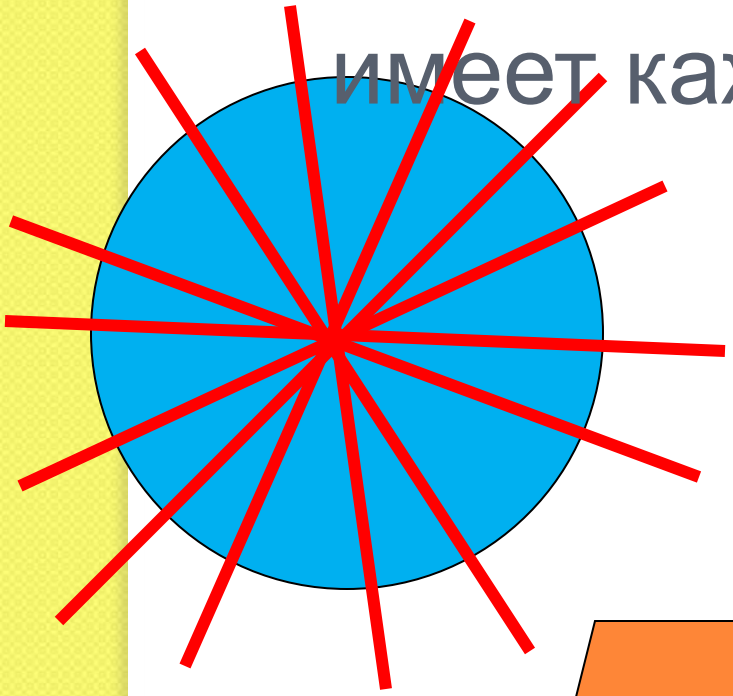

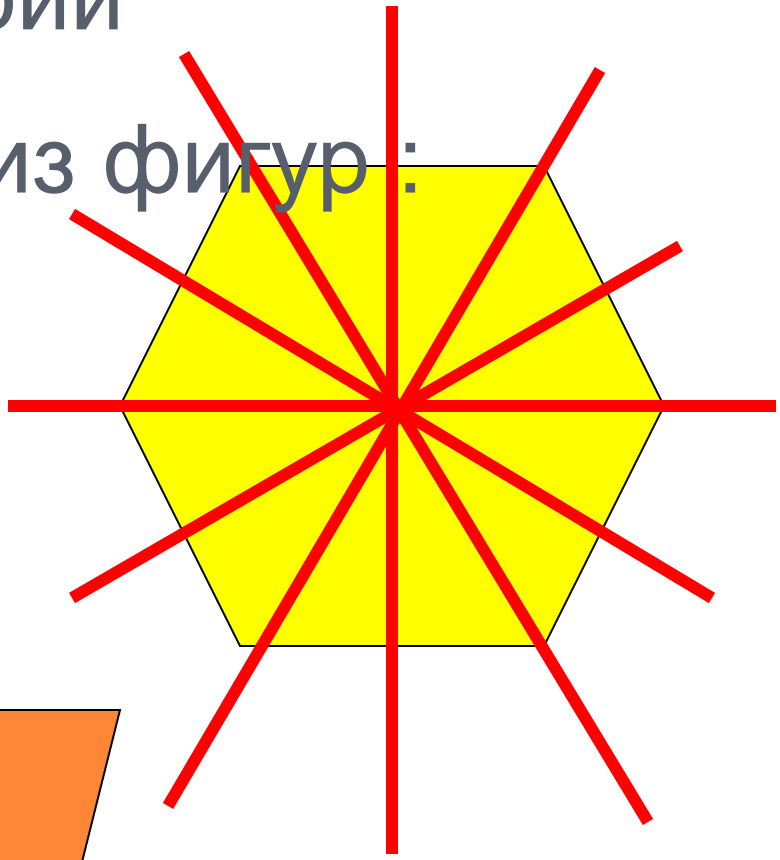

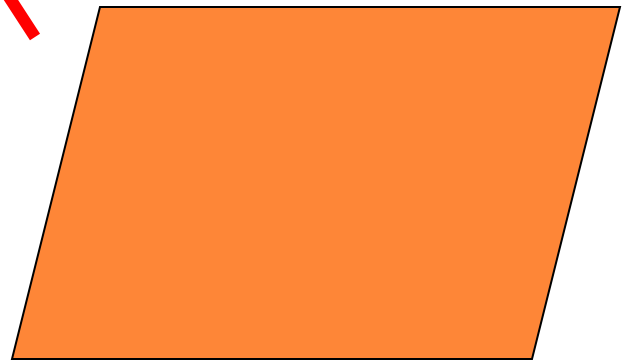

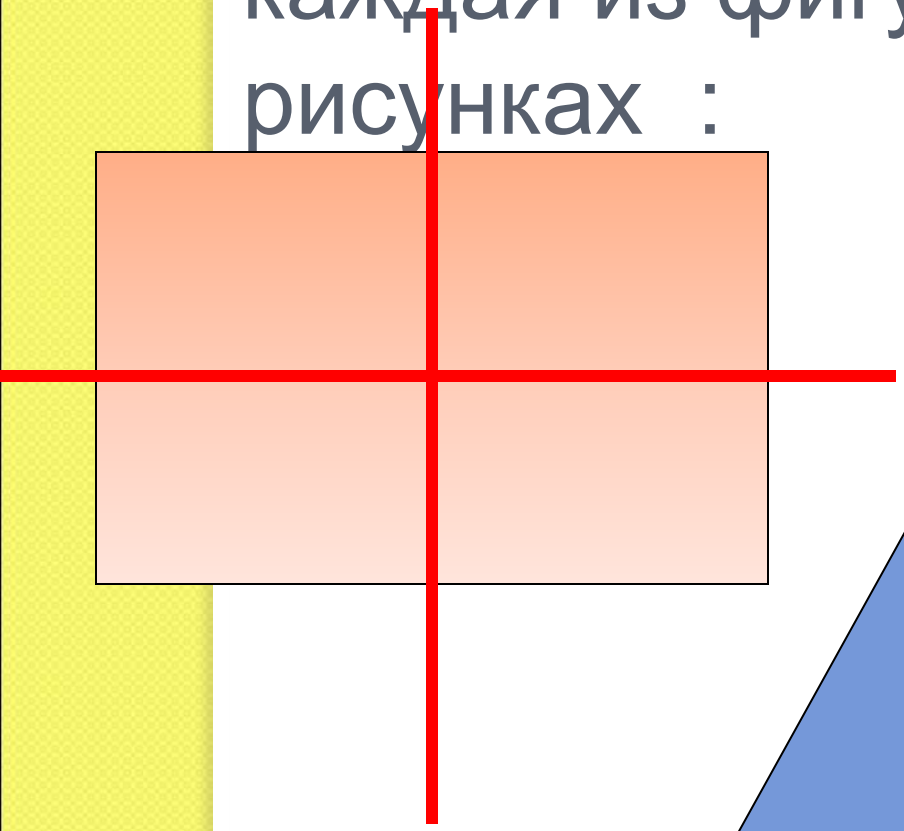

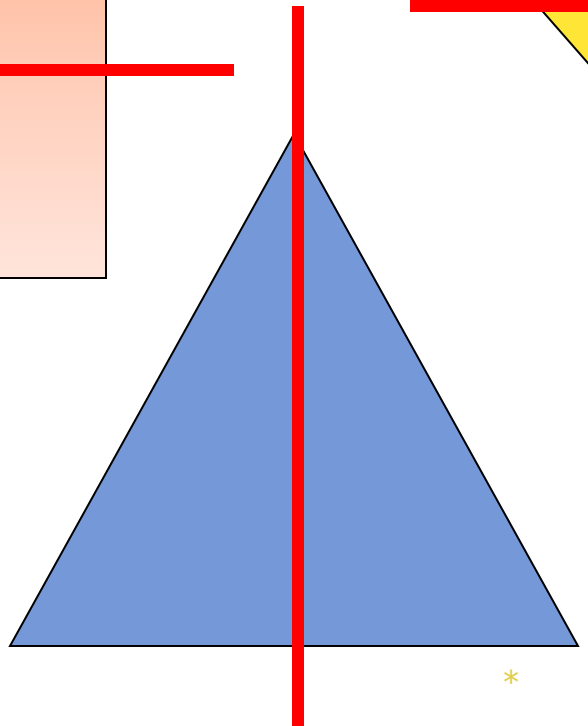

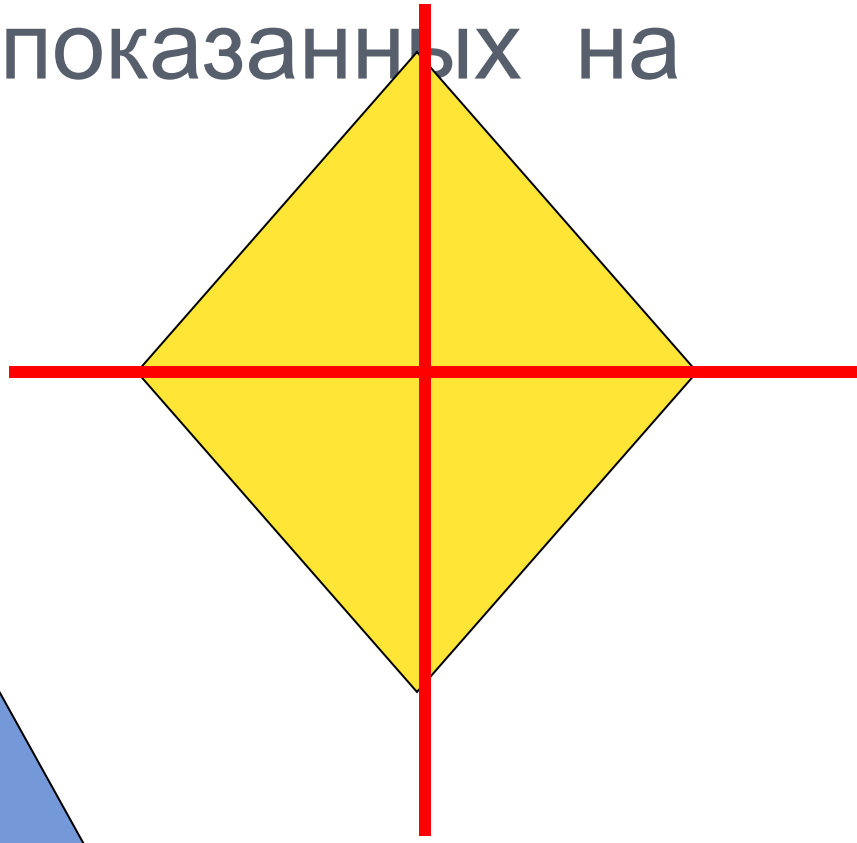

Определите сколько осей симметрии имеет

каждая из фигур , показанных на рисунках :

Какие из букв имеют вертикальную ось симметрии, какие горизонтальную, какие имеют

и вертикальную, и горизонтальную оси симметрии ?Какие из букв не имеют осей симметрии ?

АБВГДЕЖЗИКЛМНОПРСТ

Из букв с вертикальной осью симметрии можно составить с вертикальной осью симметрии.

Например: шалаш, топот, потоп.

Симметрия в природе.

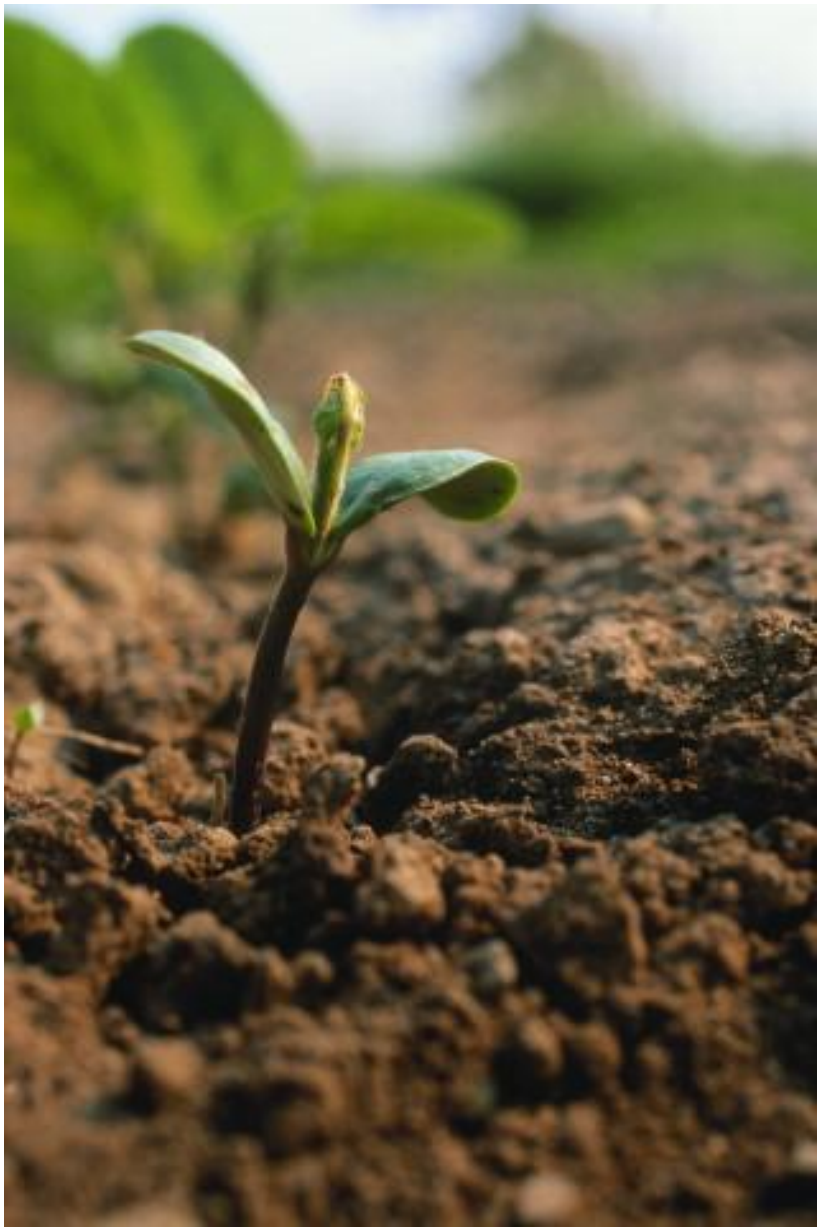

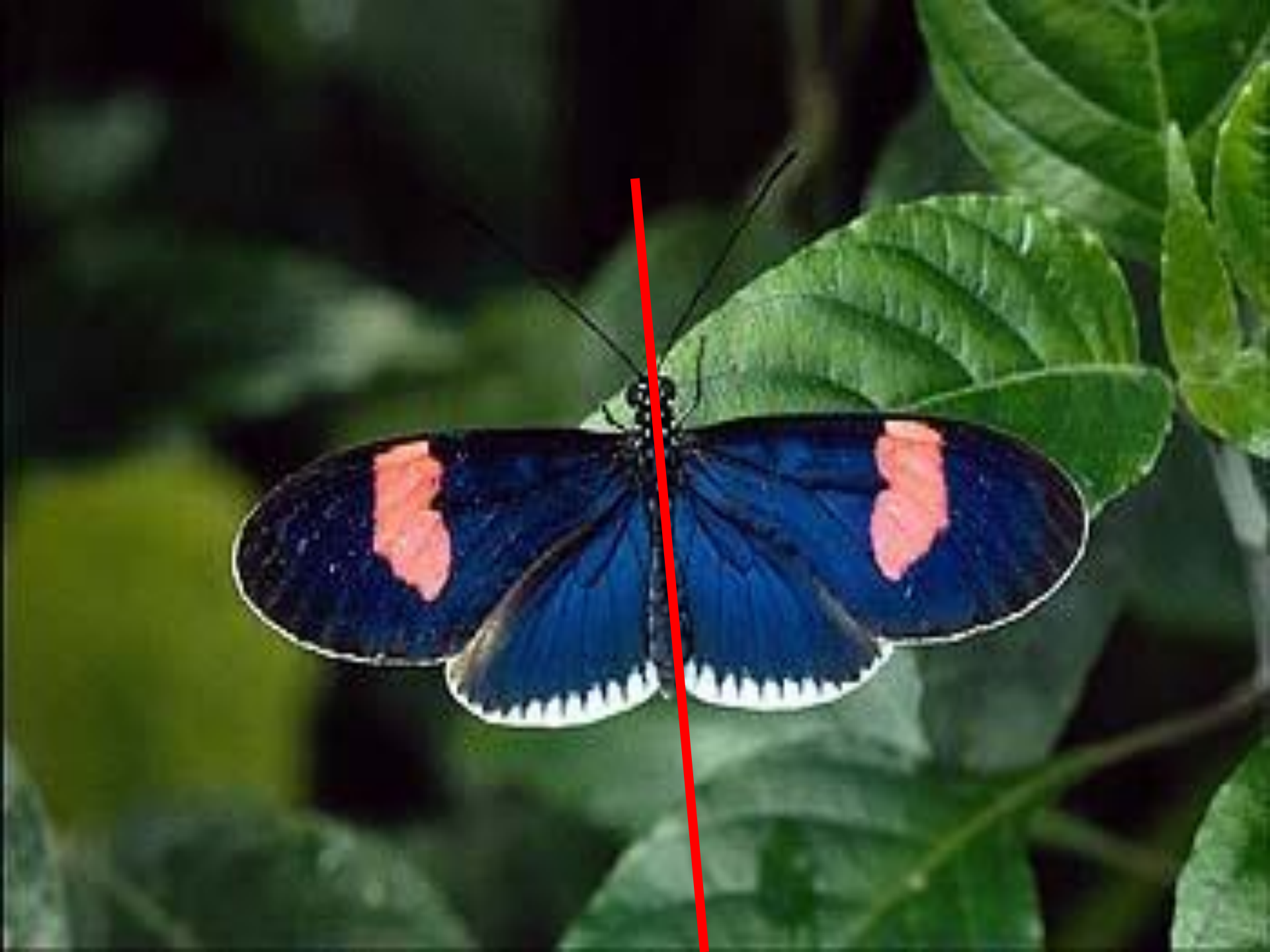

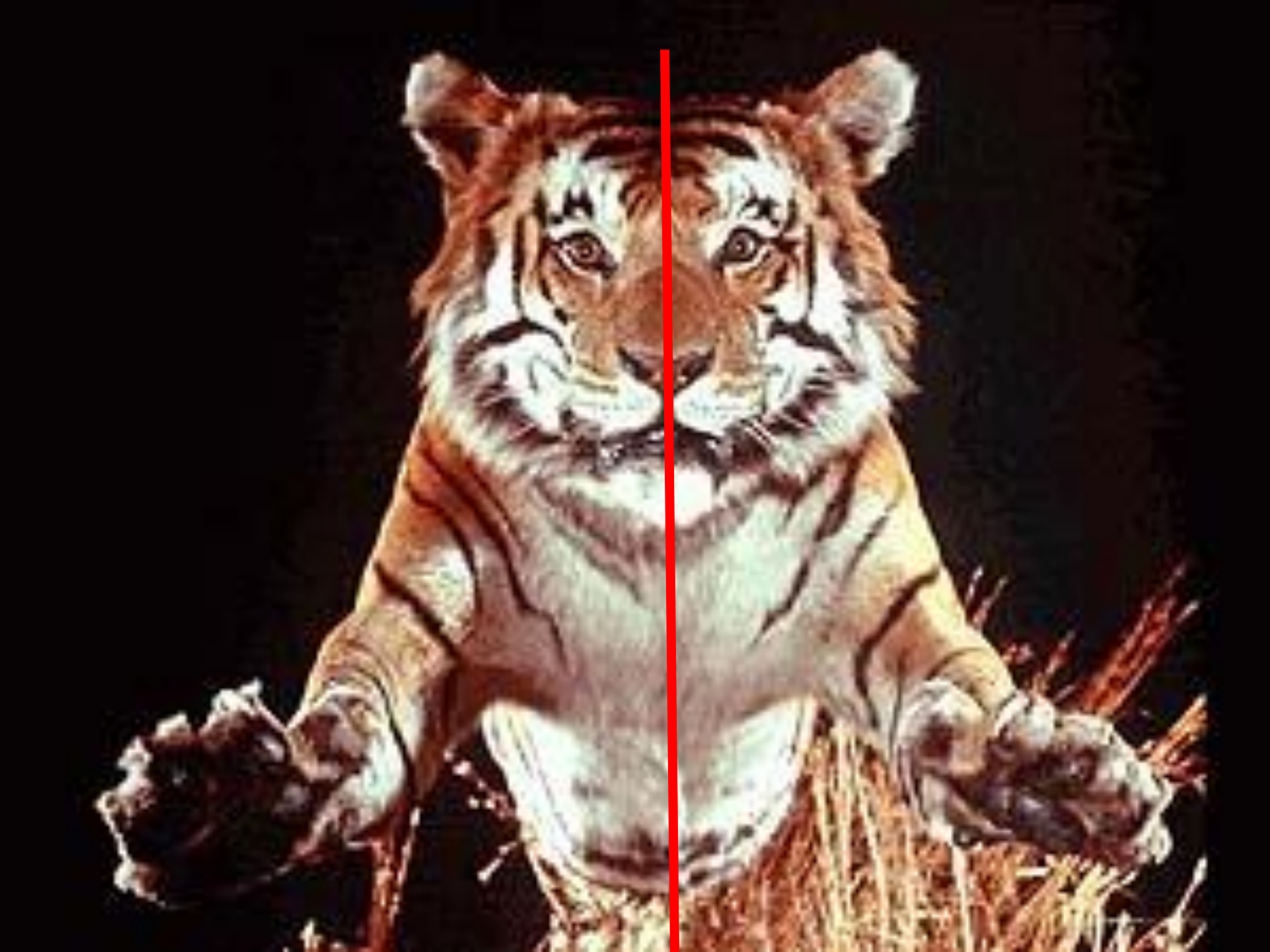

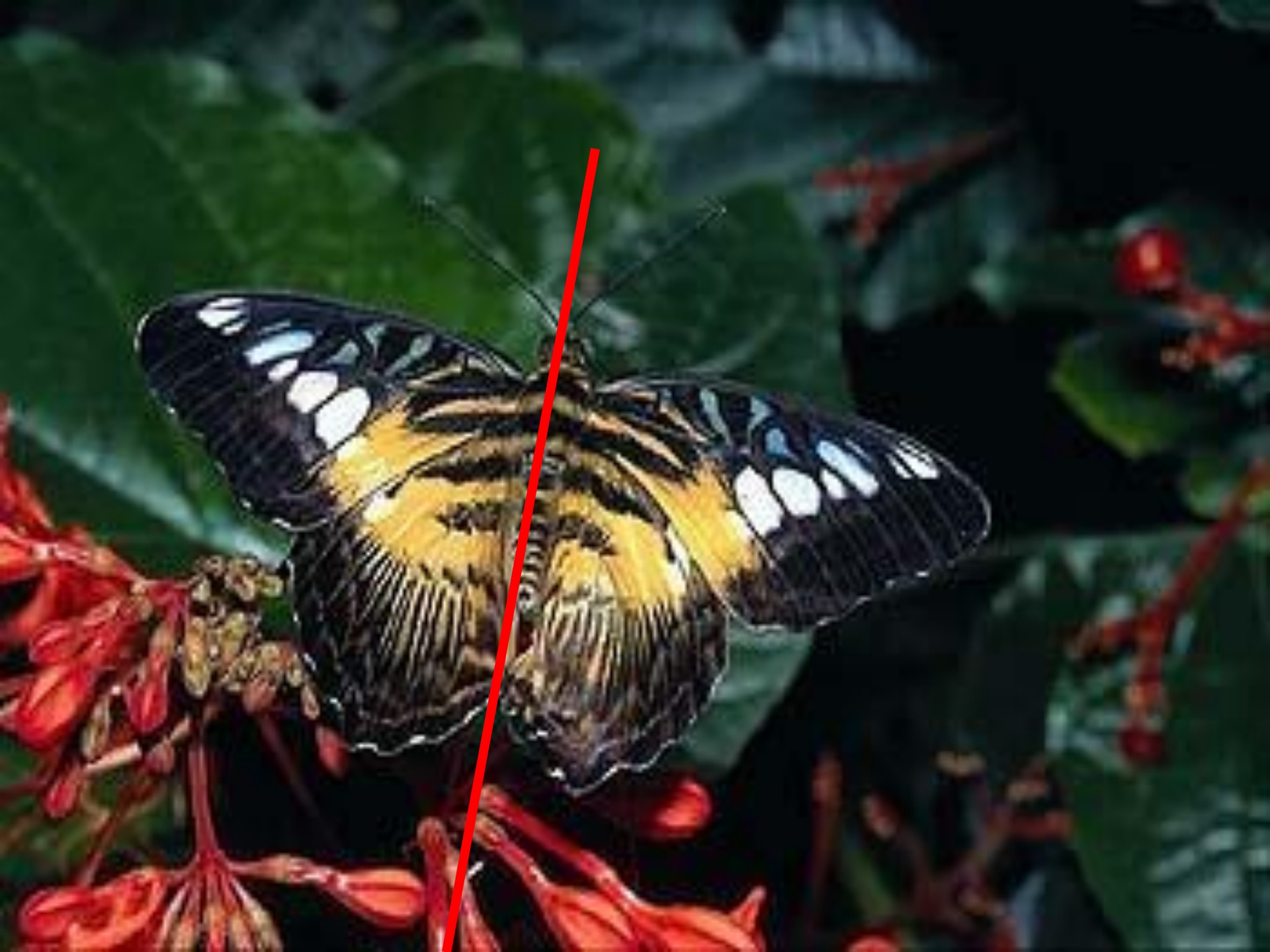

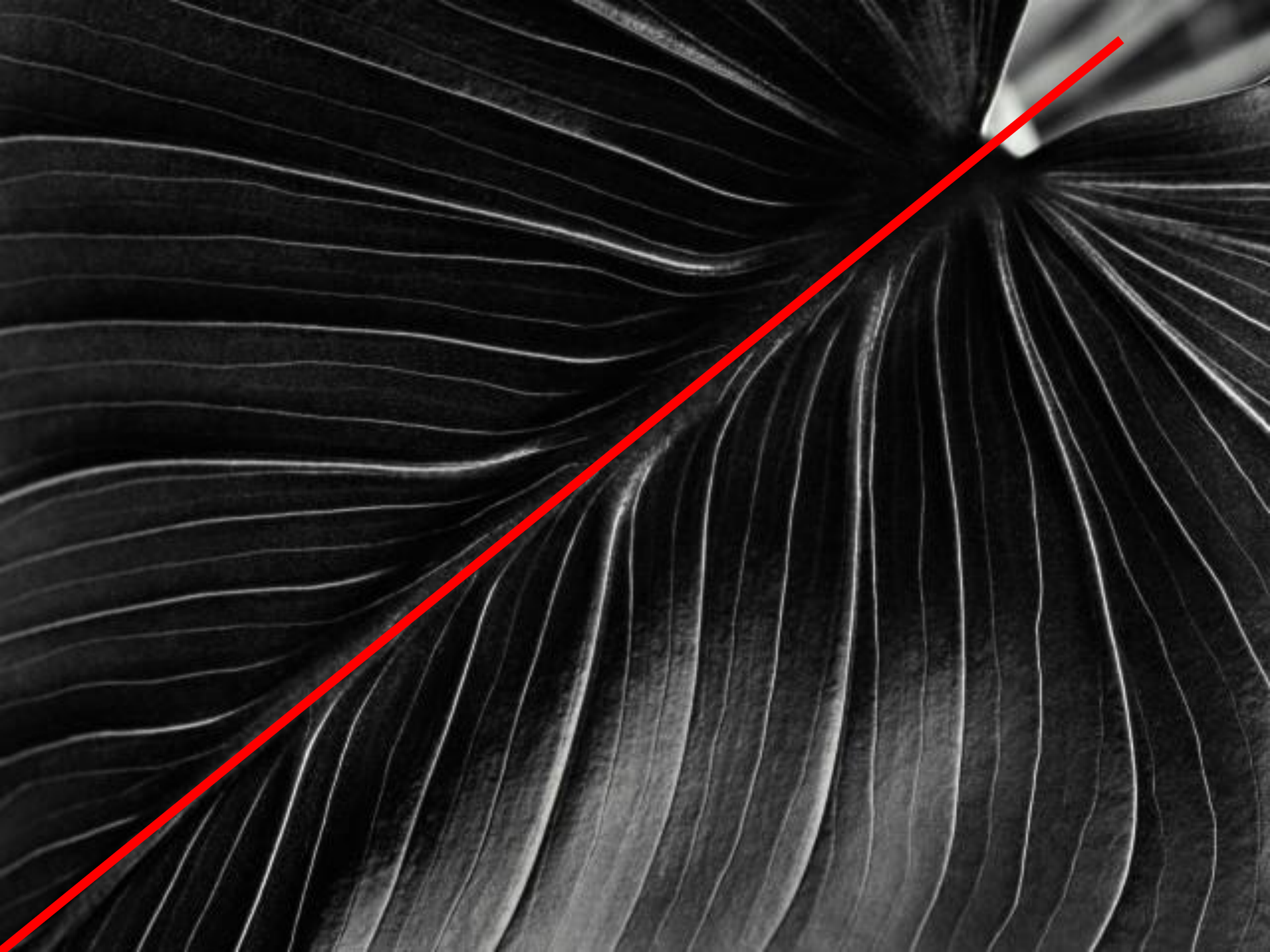

Симметрия в архитектуре.

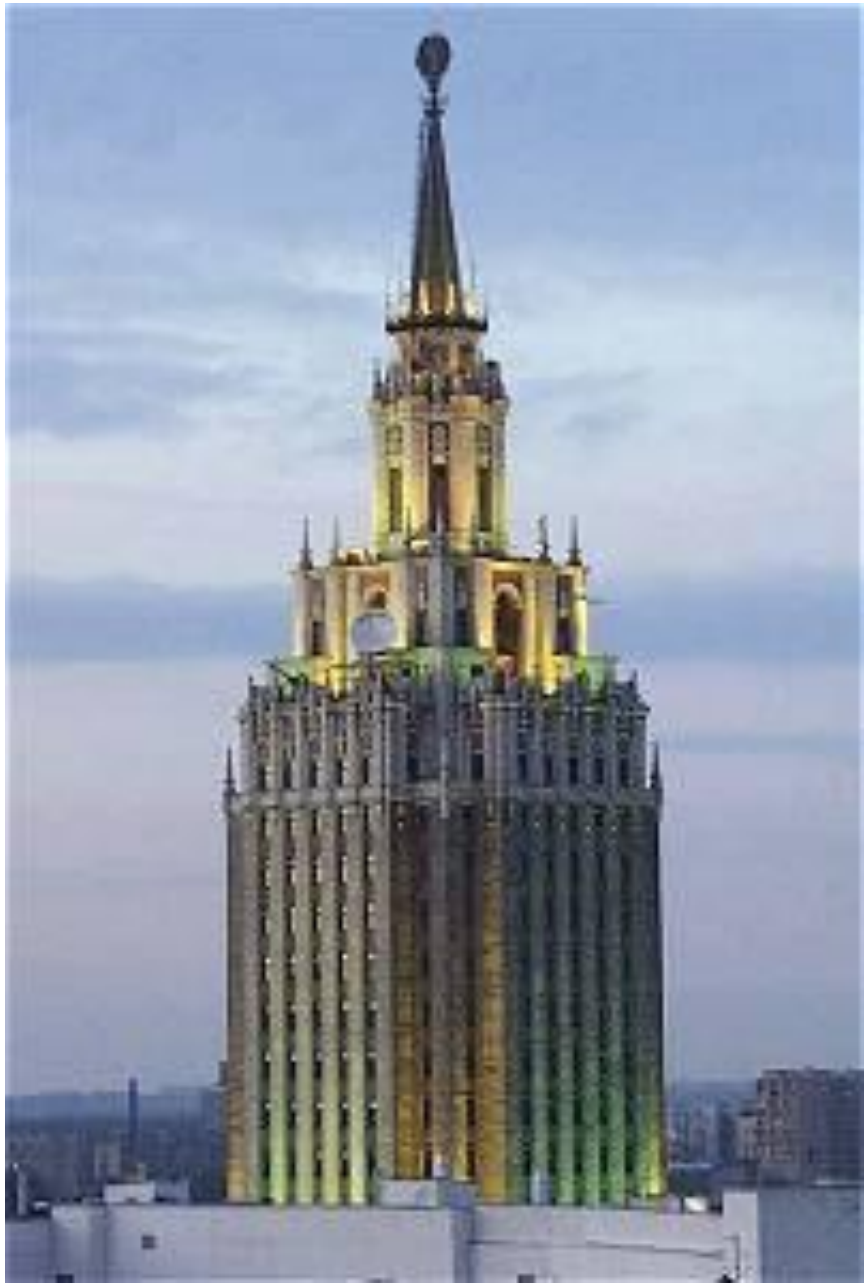

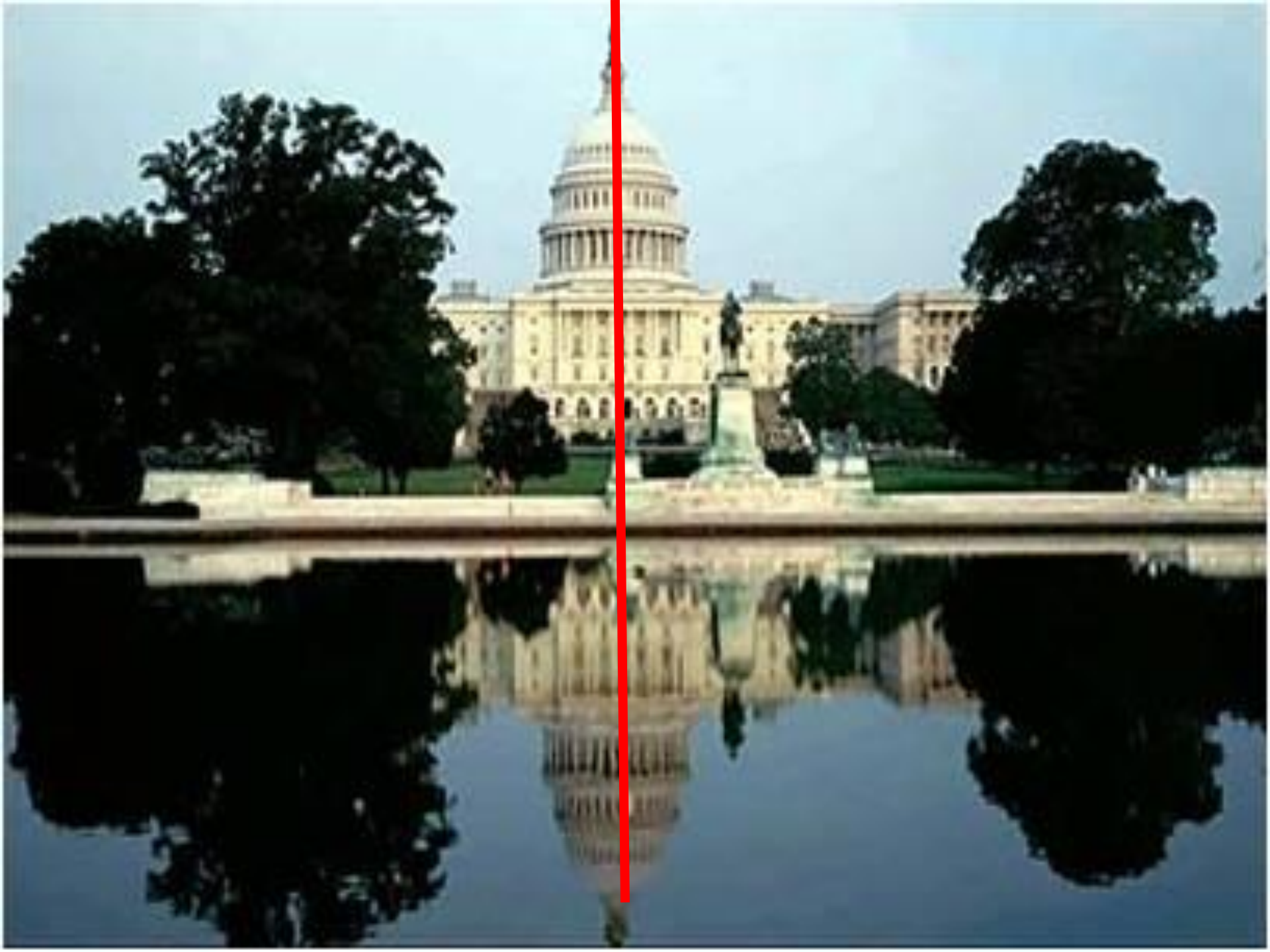

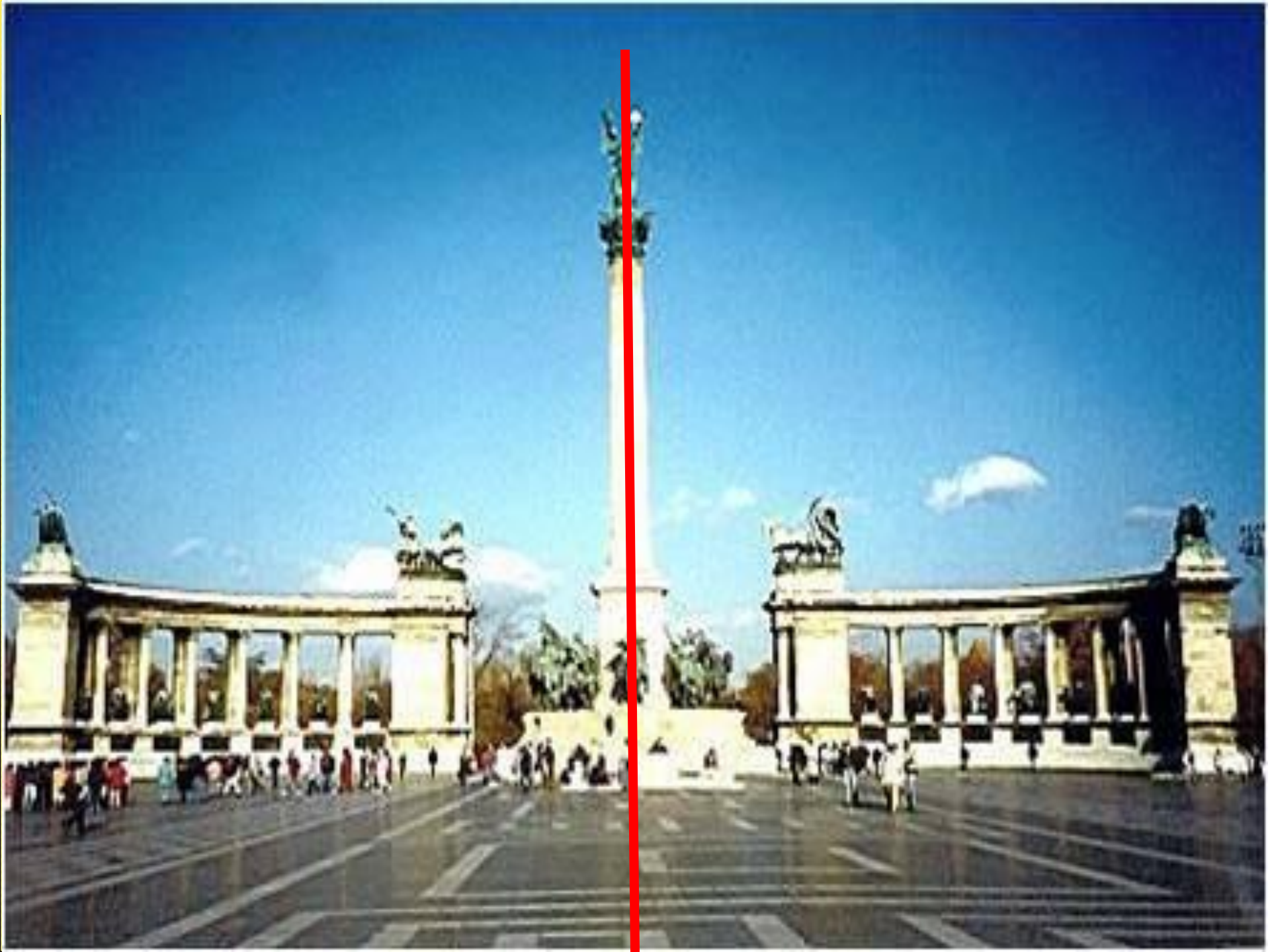

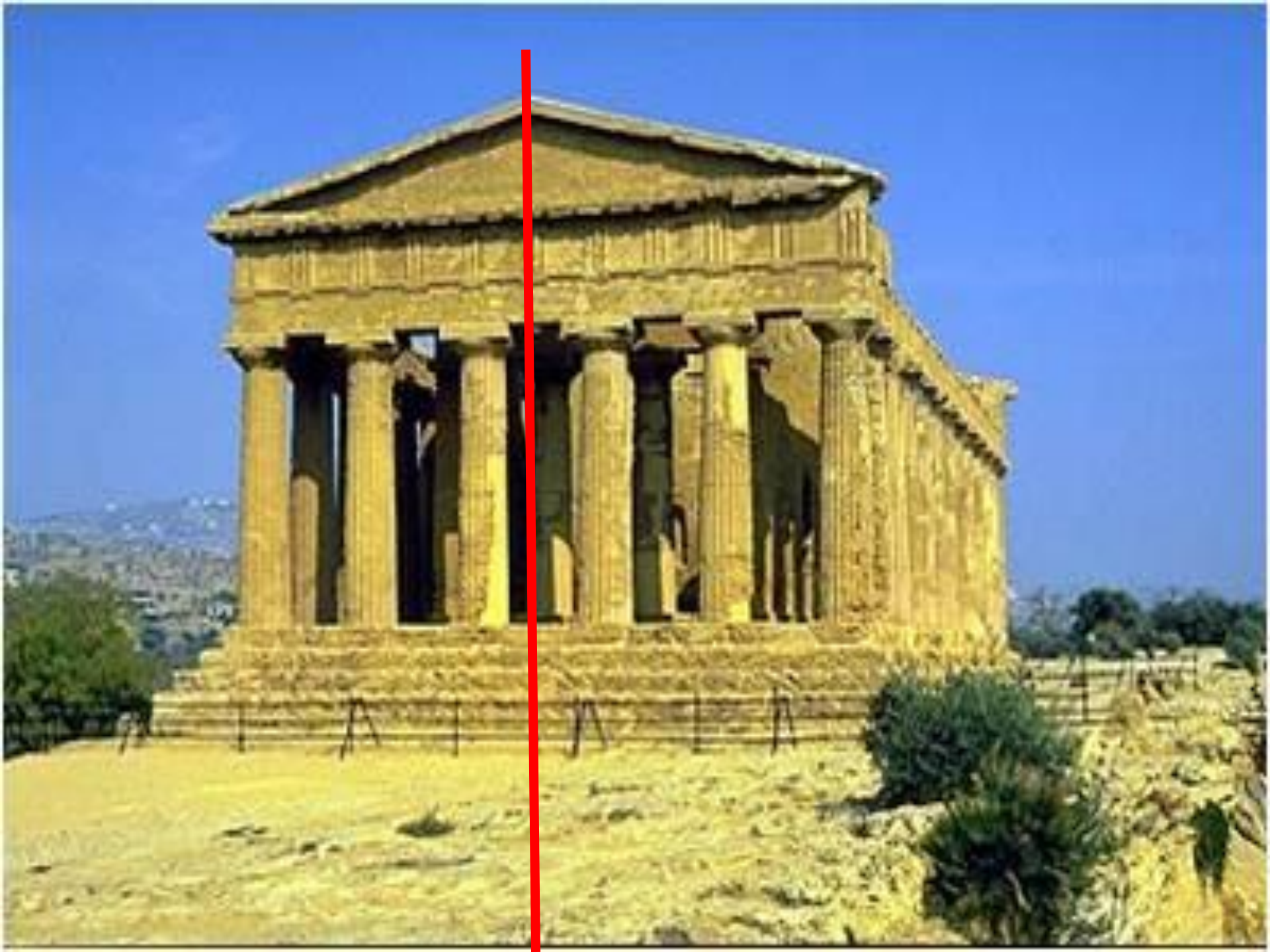

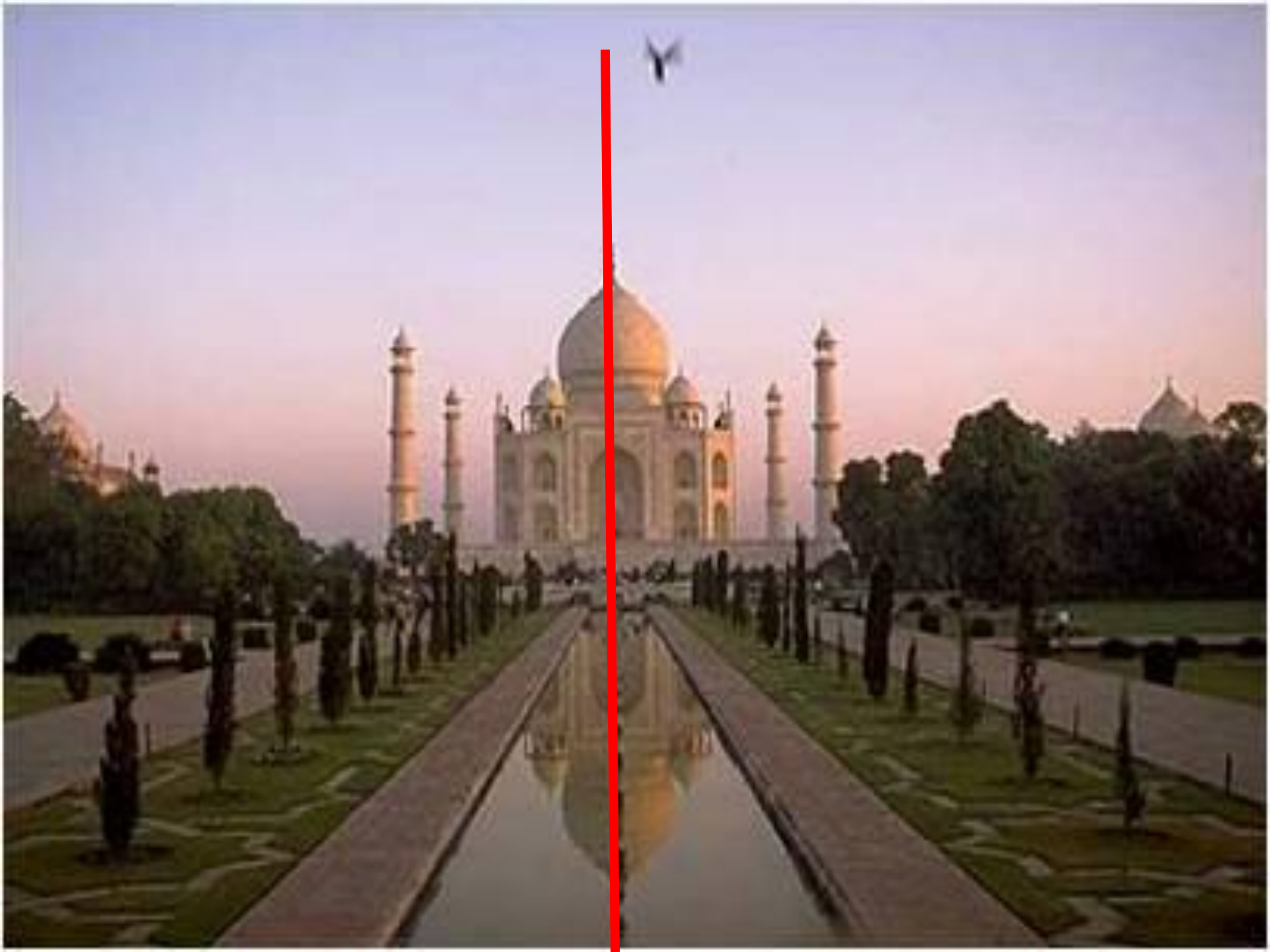

Примеры других видов симметрии.

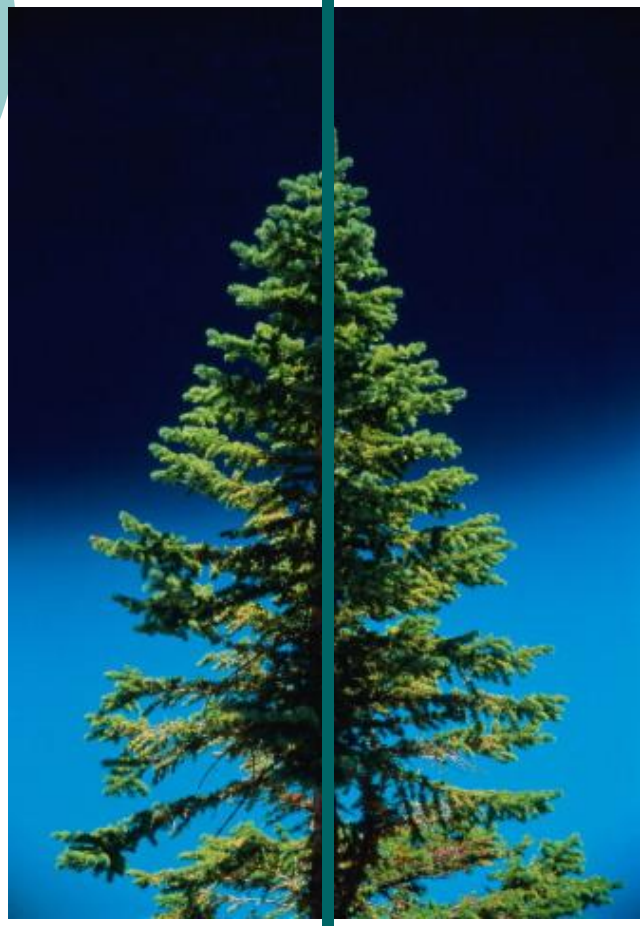

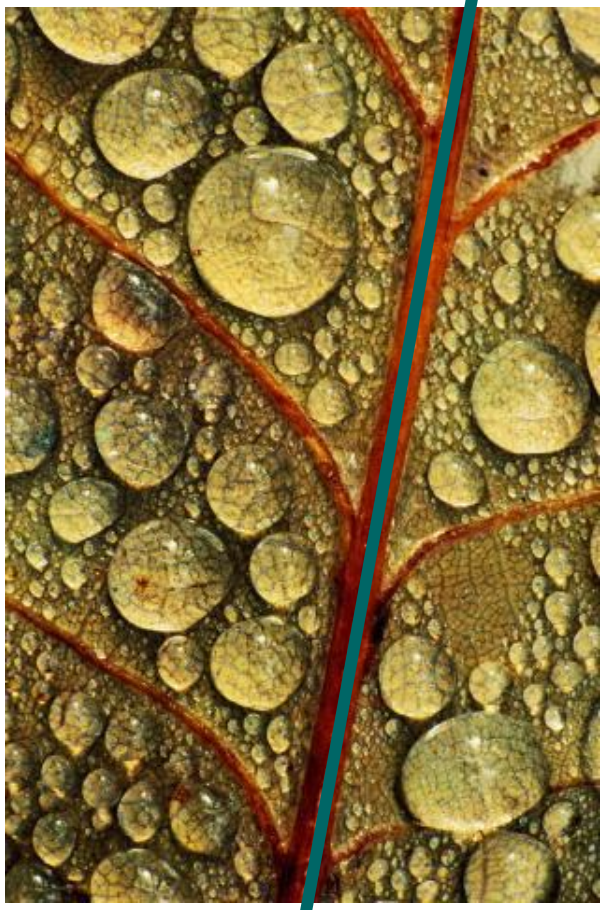

Проверь себя!

А.1	А2	В1	В2
1. В;	1. А,В;	1. Б;	1. В;
2. Б;	2. А;	2. Д;	2. А;
3. А;	3. В;	3. Г;	3. Г;
4.Б;	4. В	4. В, Г	4. А, Г;
5 В, Д.	5. А, Д.	5. Г	5. Б.

Домашнее задание

- П. **47**
- № **416, 421**