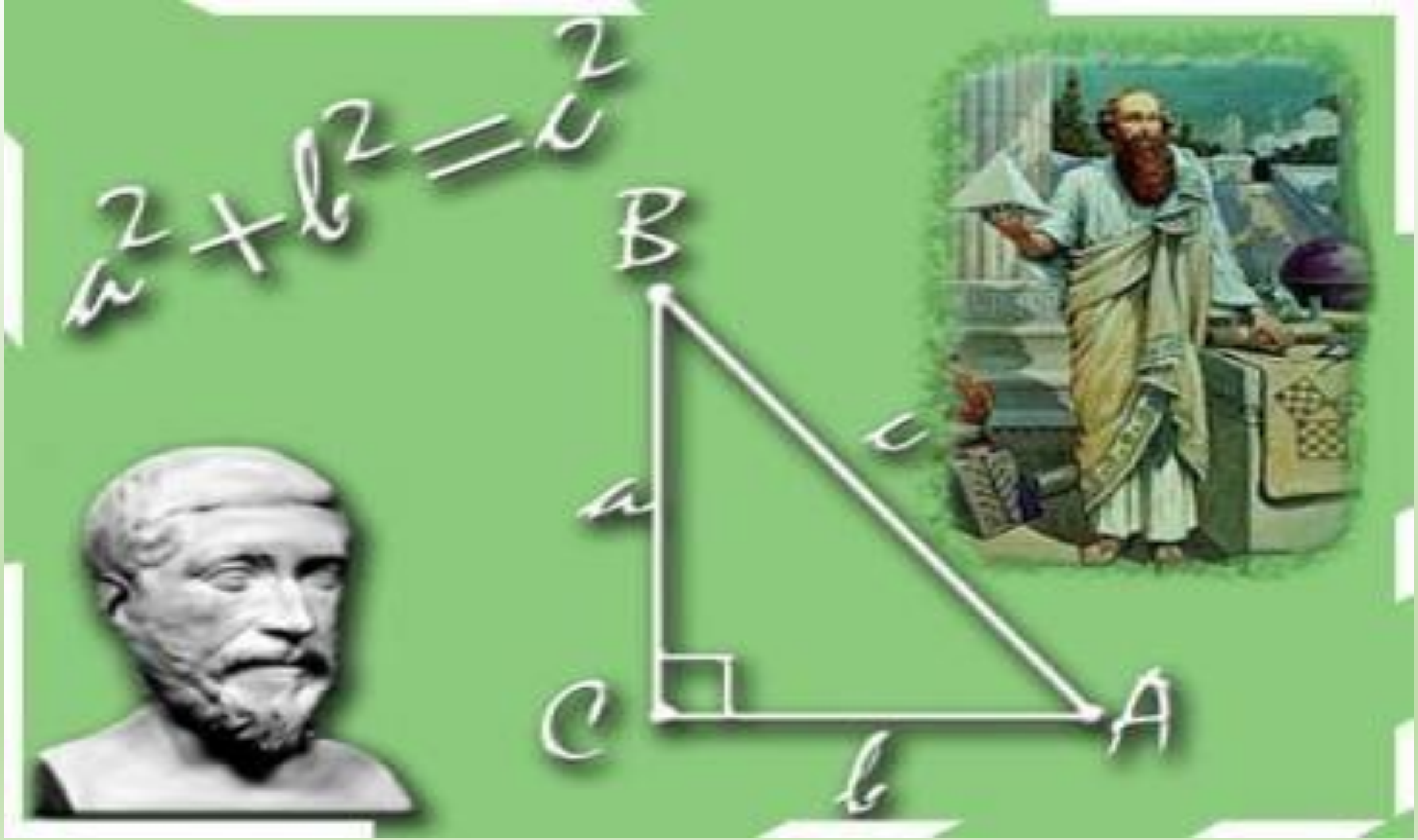
$a^2+b^2=c^2$
B
C
A
a
b
c

						1.к
						в
				2.г		а
				и		д
				п		р
				о		а
		3к	а	т	е	т
				е		
				н		
				у		
				з		
4.с	у	м	м	а		

1.Прямоугольник с равными сторонами .
2.Самая длинная сторона прямоугольного треугольника .
3. Одна из сторон, образующих прямой угол прямоугольного треугольника.
4. Результат сложения нескольких чисел.

Теорема Пифагора

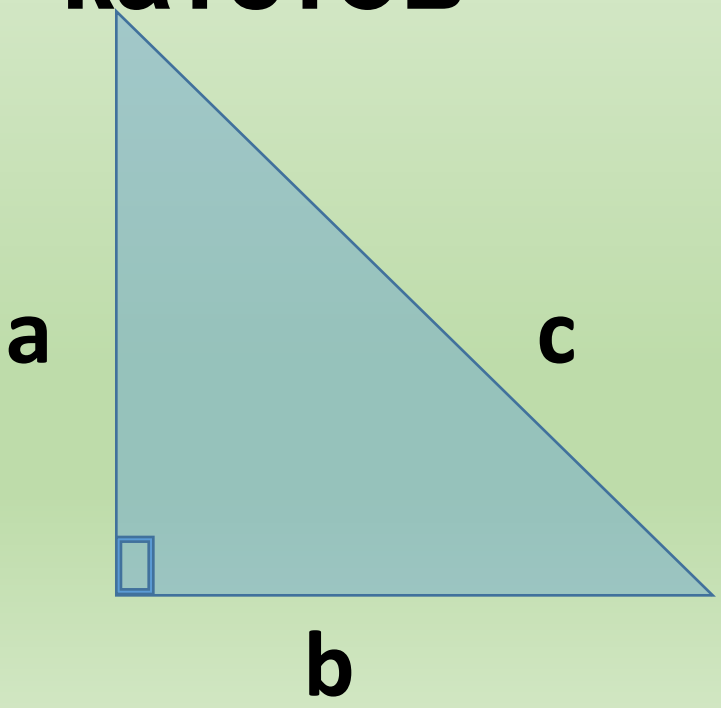

В прямоугольном треугольнике квадрат гипотенузы равен сумме квадратов катетов

$$c^2=a^2+b^2$$

Сколько прямоугольных треугольников изображено на рисунке?

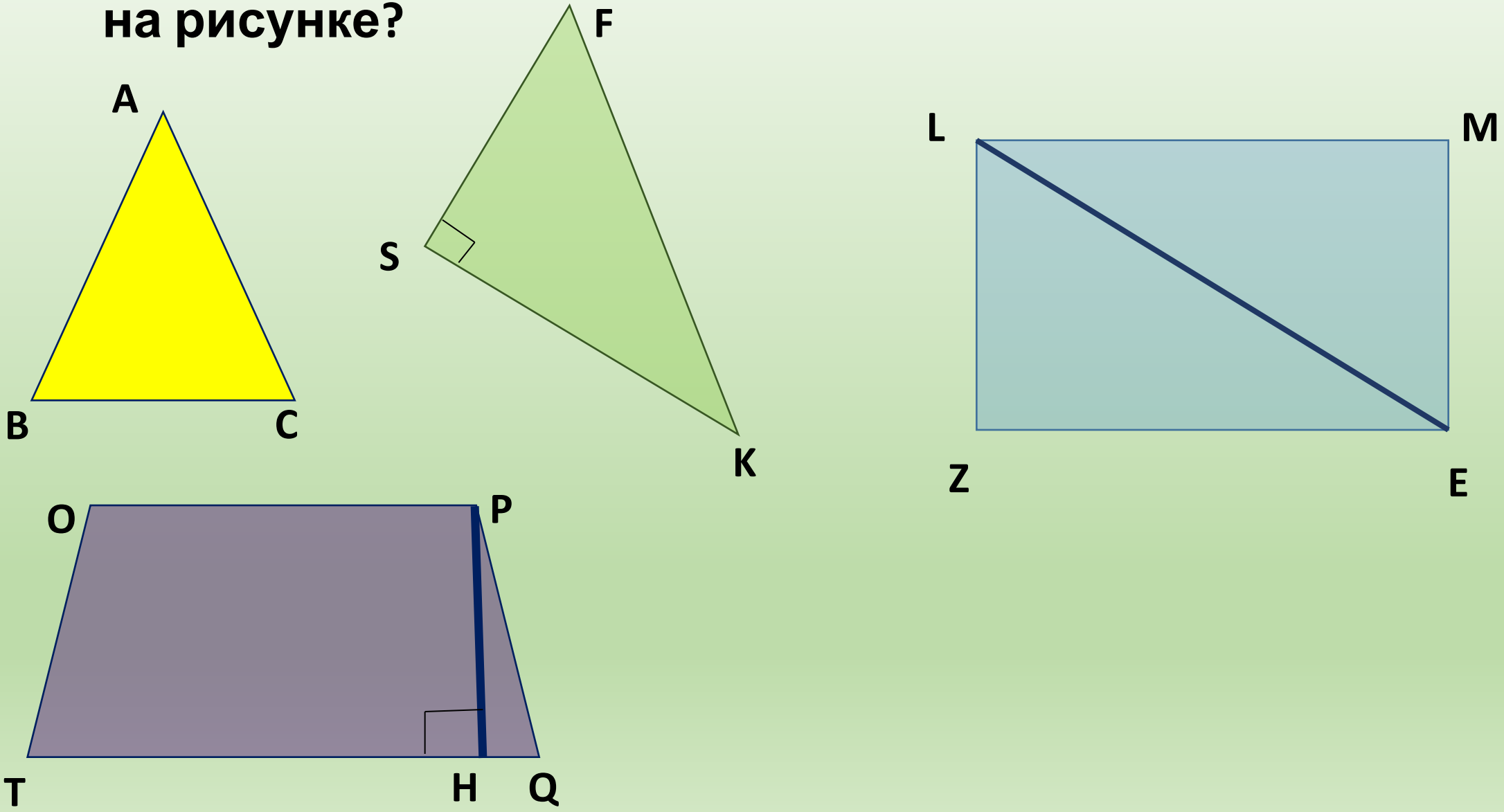

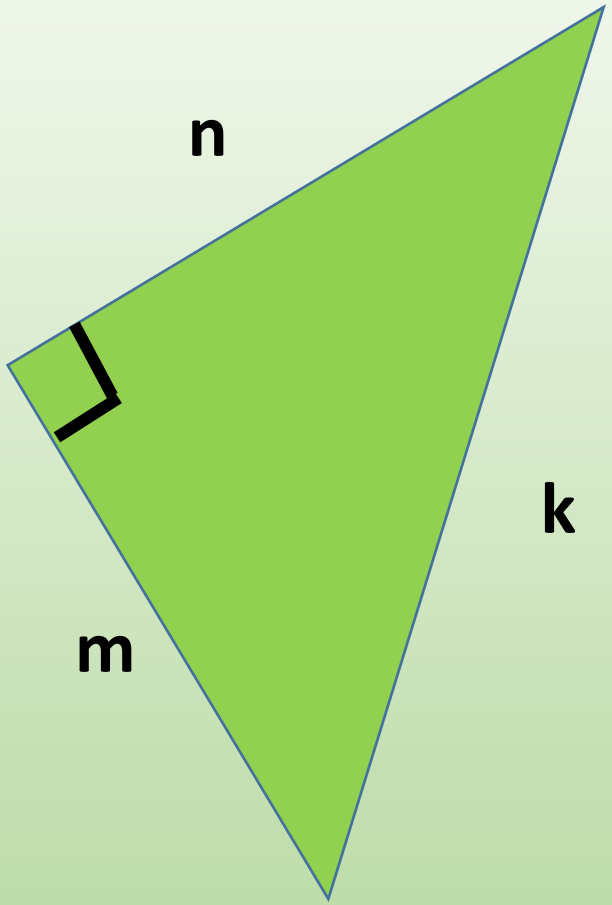

$k^2=m^2+n^2$

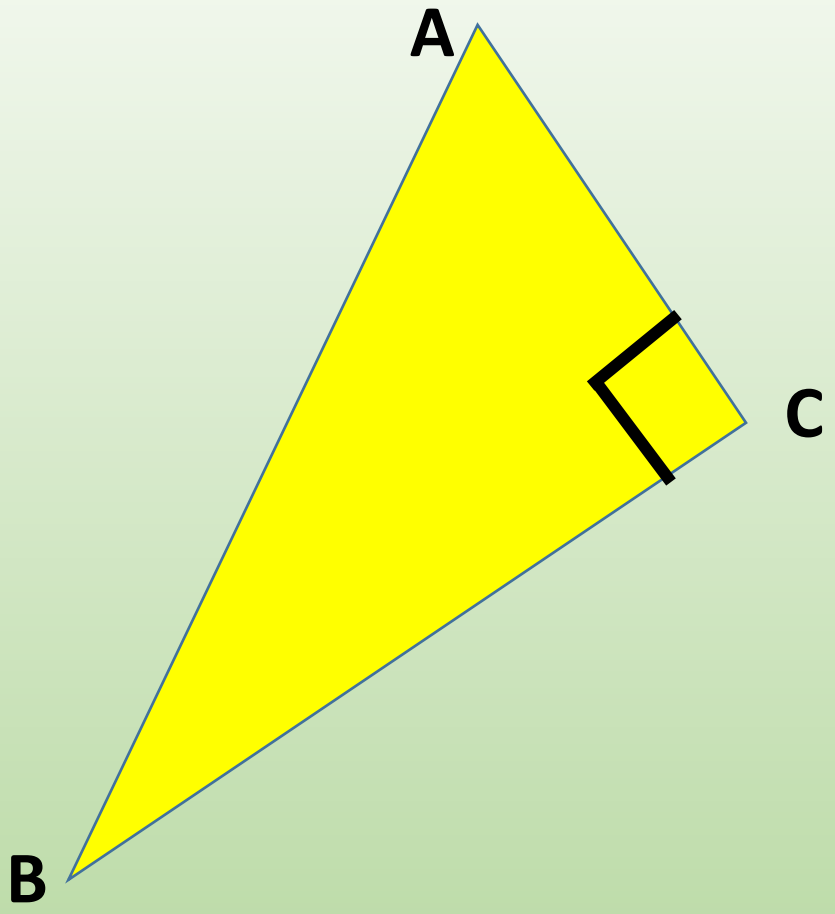

$AB^2=AC^2+BC^2$

Историческая справка

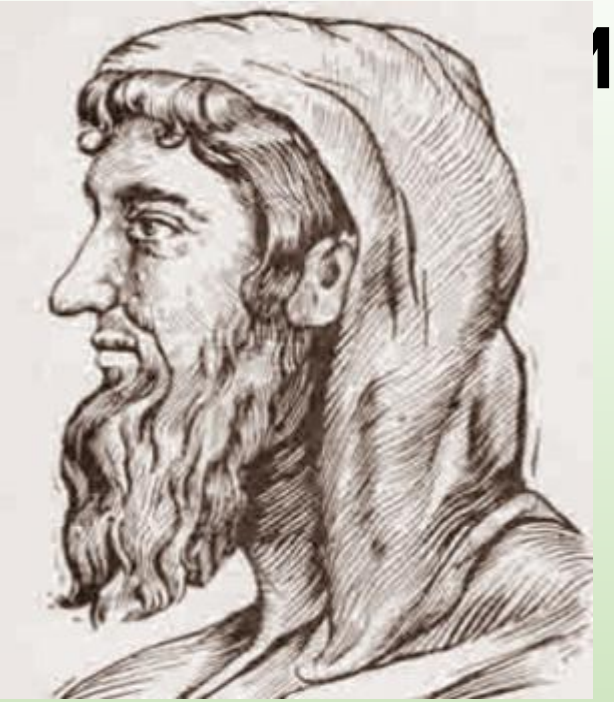

Евклид
древнегреческий математик
ок. 365 — 300 до н. э

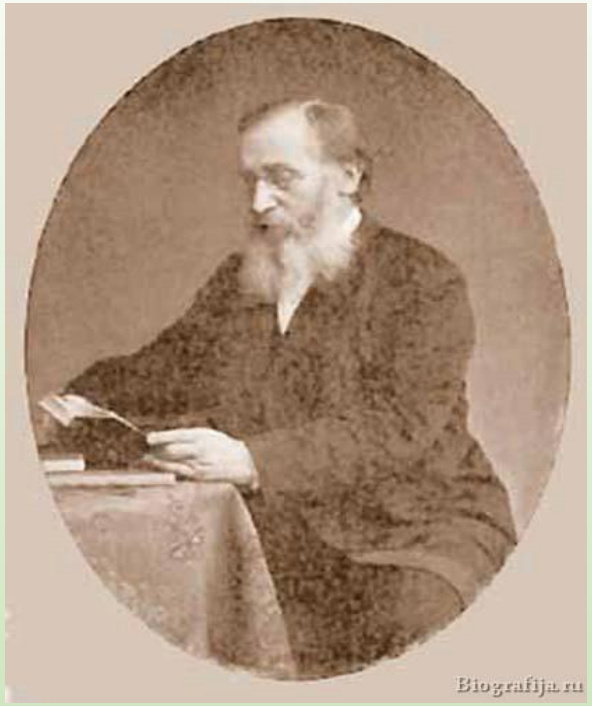

Фома Иванович Петрушевский
метролог, переводчик Эвклида и Архимеда
1785 - 1848

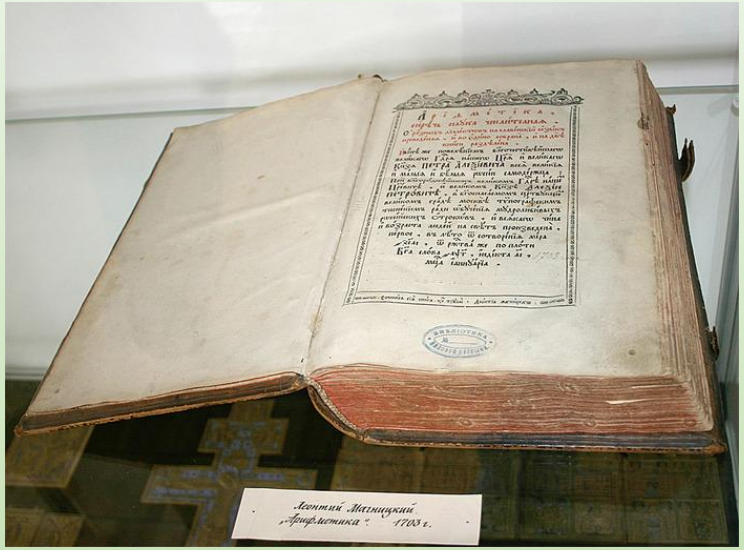

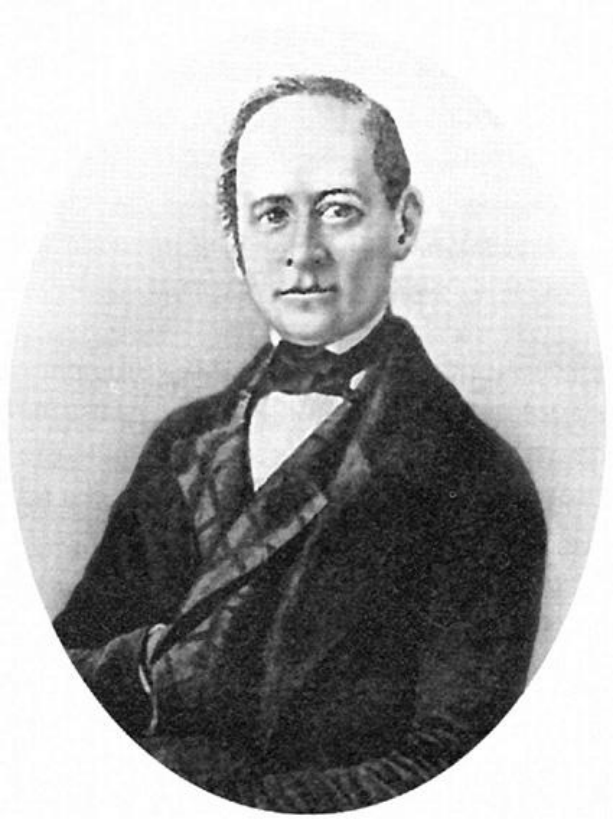

"В прямоугольных треугольниках квадрат из стороны, противолежащей прямому углу, равен сумме квадратов из сторон, содержащих прямой угол"

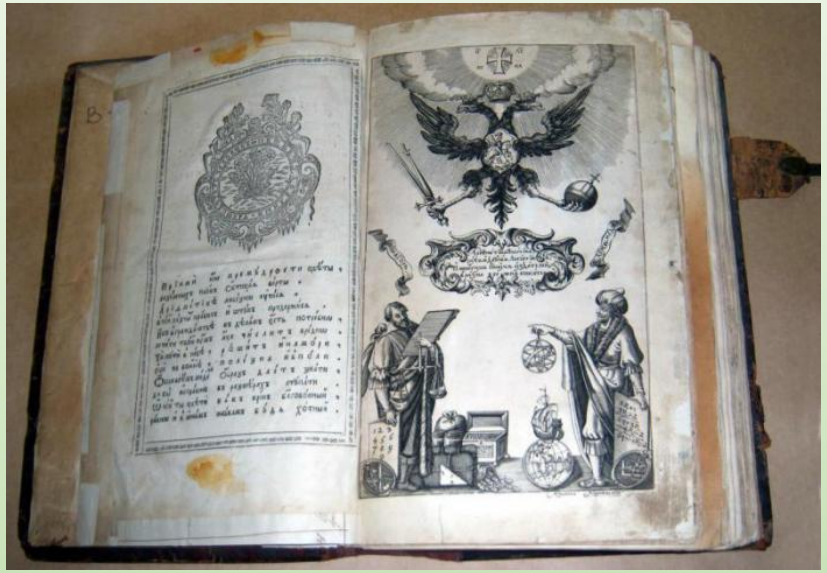

Леонтий Филипович Магницкий
русский математик, педагог
1669-1739

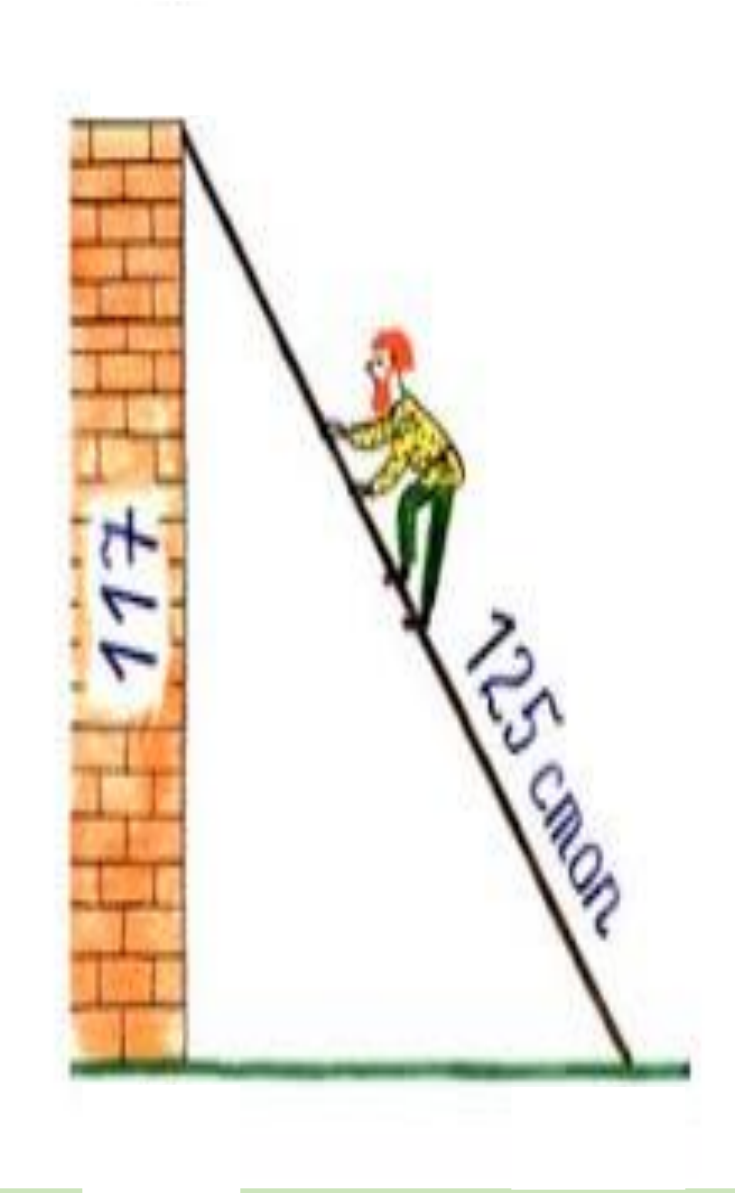

Случися некому человеку к стене лествицу прибрати, у стены же тоя высота есть 117 стоп. И обретя лестницу долготою 125 стоп. И ведати хочет, колико стоп сея лестницы нижний конец

Решение задачи (математическая модель)

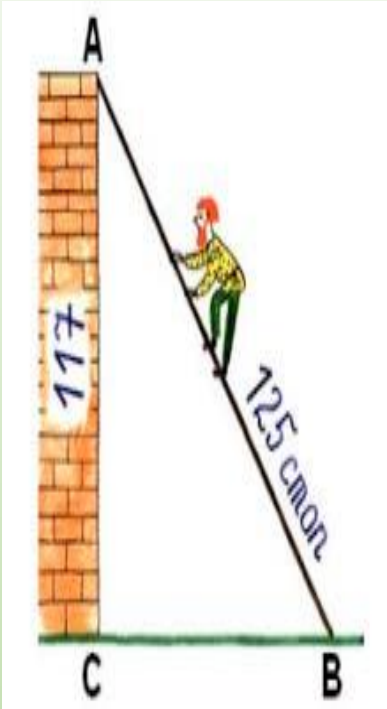

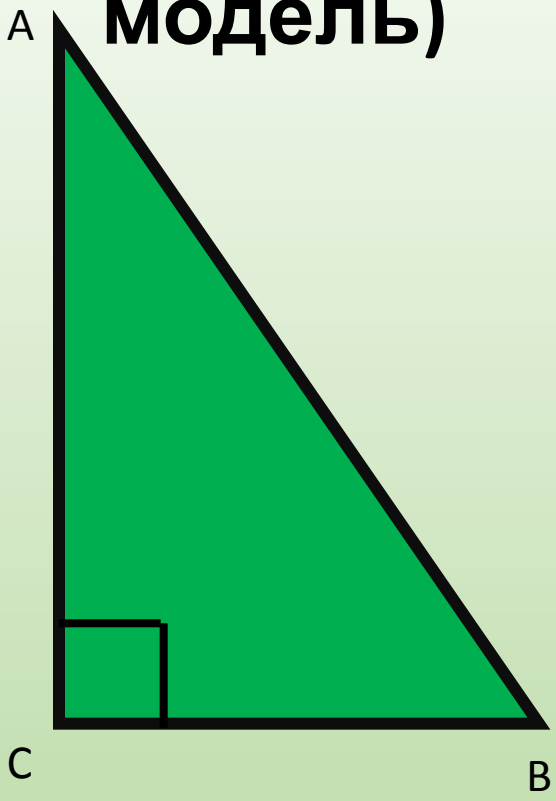

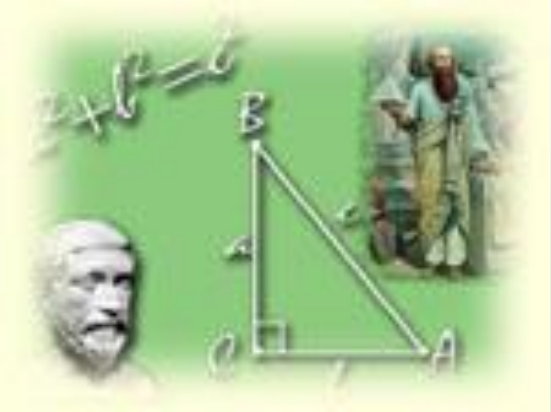

Решение:

1. Δ ABC- прямоугольный

2.По теореме Пифагора $AB^2=AC^2+BC^2$

3.$BC^2=AB^2-AC^2$

4.$BC^2=125^2-117^2$

BC=44

Ответ: 44 стопы.

Составьте алгоритм нахождения неизвестной стороны прямоугольного треугольника

Указать прямоугольный треугольник

Записать для него теорему Пифагора

Выразить неизвестную сторону через две другие

Подставить известные значения и вычислить неизвестную сторону.

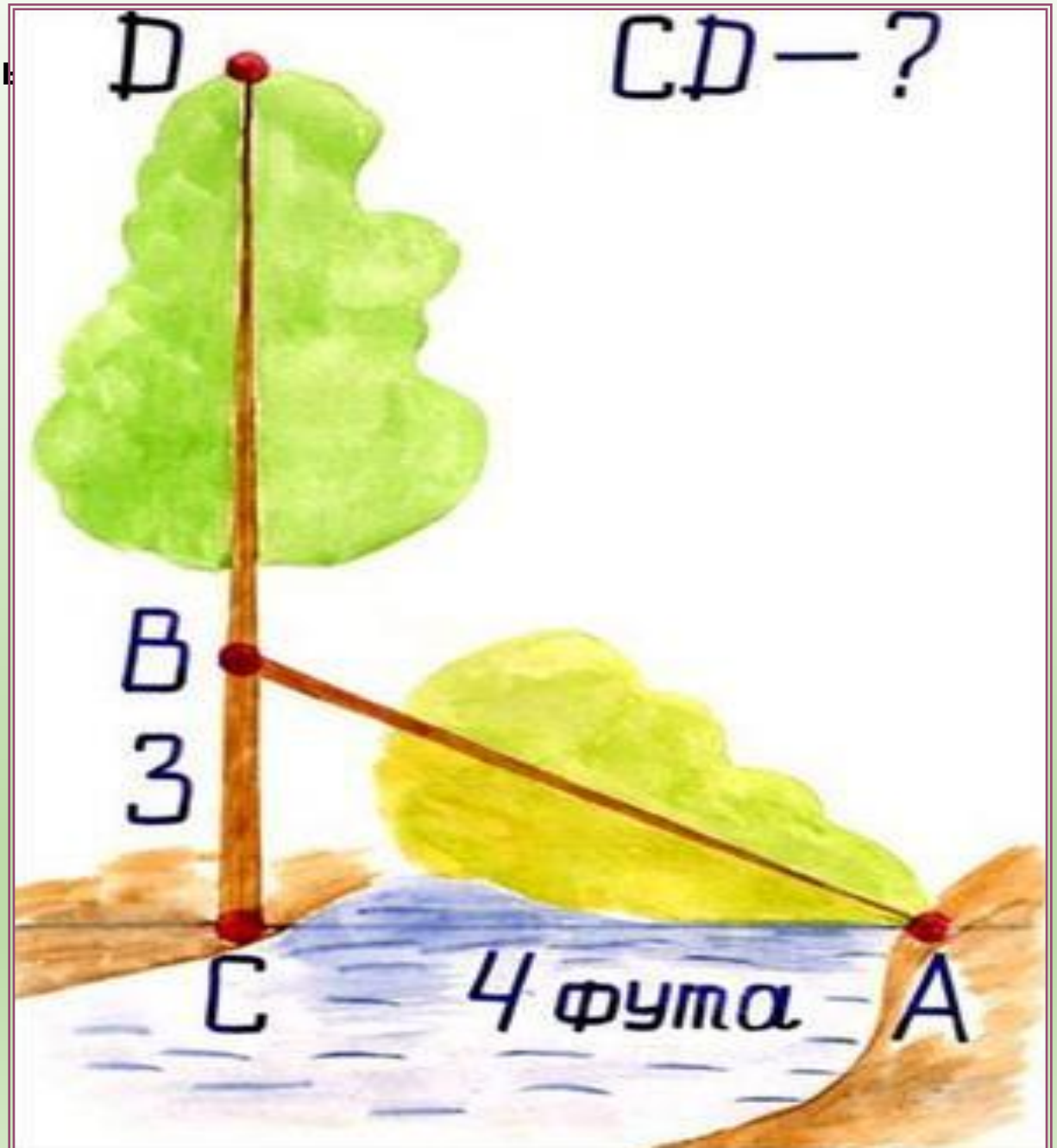

Задача (индийского математика XII века Бхаскары

На берегу реки рос тополь одинокий.
Вдруг ветра порыв его ствол надломал.
Бедный тополь упал. И угол прямой
С теченьем реки его ствол составлял.
Запомни теперь, что в этом месте река
В четыре лишь фута была широка
Верхушка склонилась у края реки.
Осталось три фута всего от ствола,
Прошу тебя, скоро теперь мне скажи:
У тополя как велика высота?

Решение задачи (математическая модель)

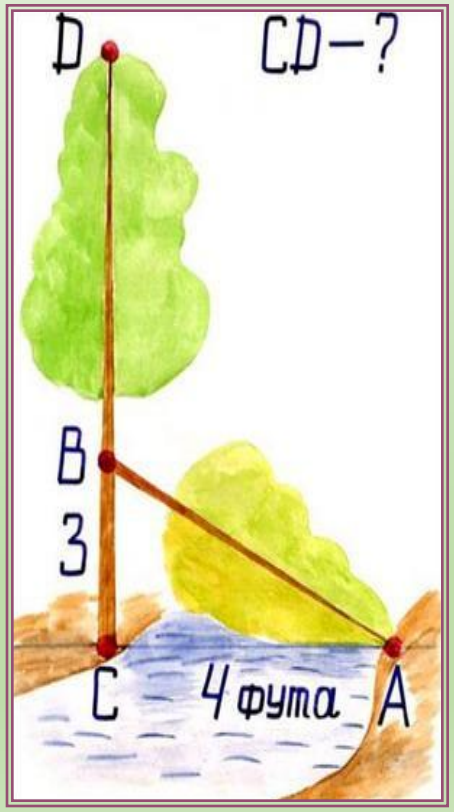

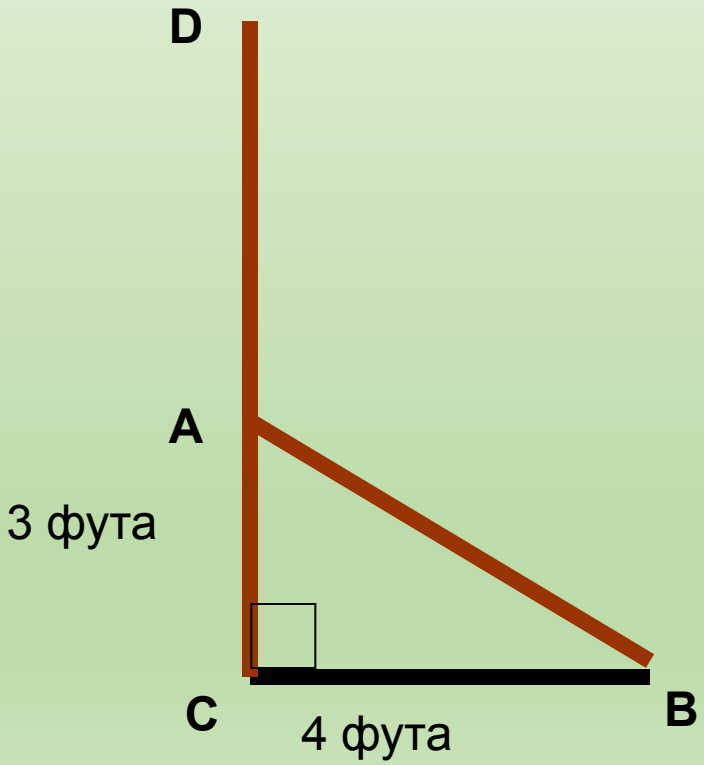

Решение:

1. $\triangle ABC$ – прямоугольный
2. По теореме Пифагора
3. $AB^2 = AC^2 + BC^2$
4. $AB^2 = 9 + 16$

   $AB^2 = 25$

   $AB = 5$ (футов)
5. $AB = AD$

   $DC = AD + AC$

   $DC = 5 + 3$

   $DC = 8$ (футов)

Ответ: высота тополя 8 футов

ответы

1 задача	13
2 задача	15
3 задача	$\sqrt{3}$
4 задача	60
5 задача	28

Строительство

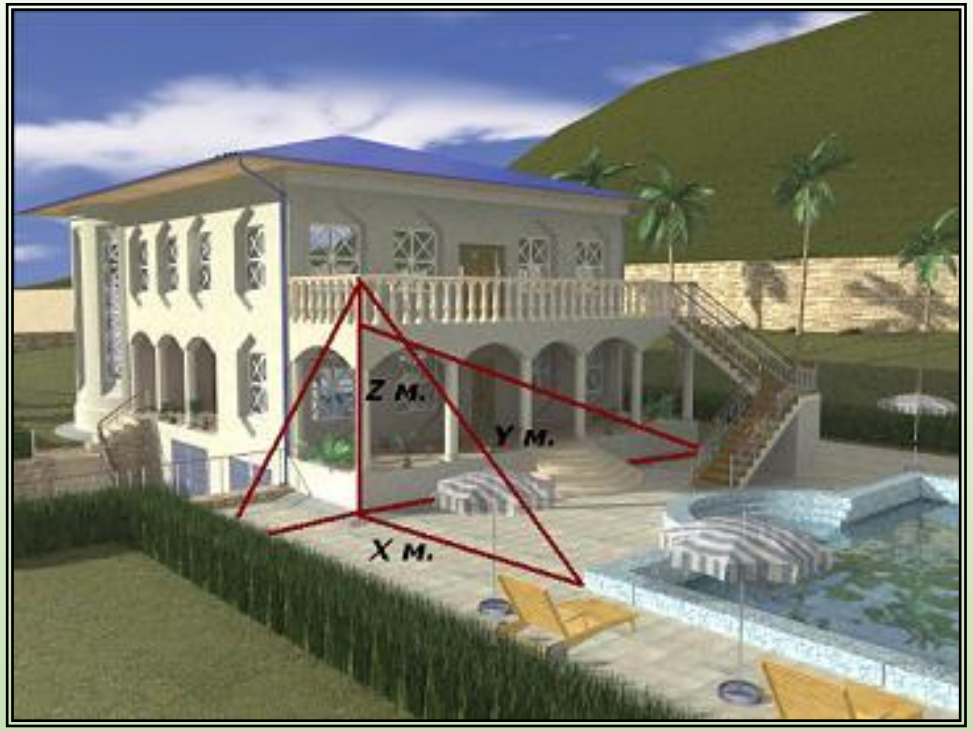

Крыша

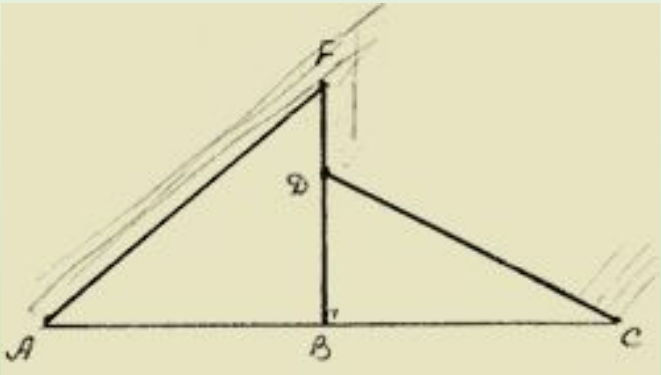

Молниеотвод

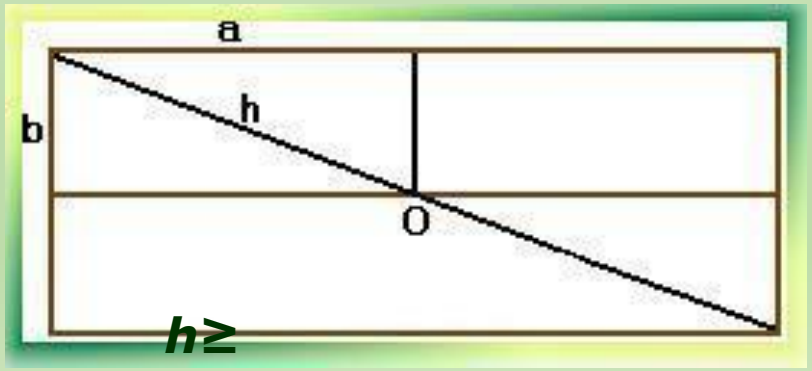

$h \geq (a^2+b^2)^{1/2}$.

При строительстве любого сооружения, рассчитывают расстояния, центры тяжести, размещение опор, балок и т. д.

Астрономия

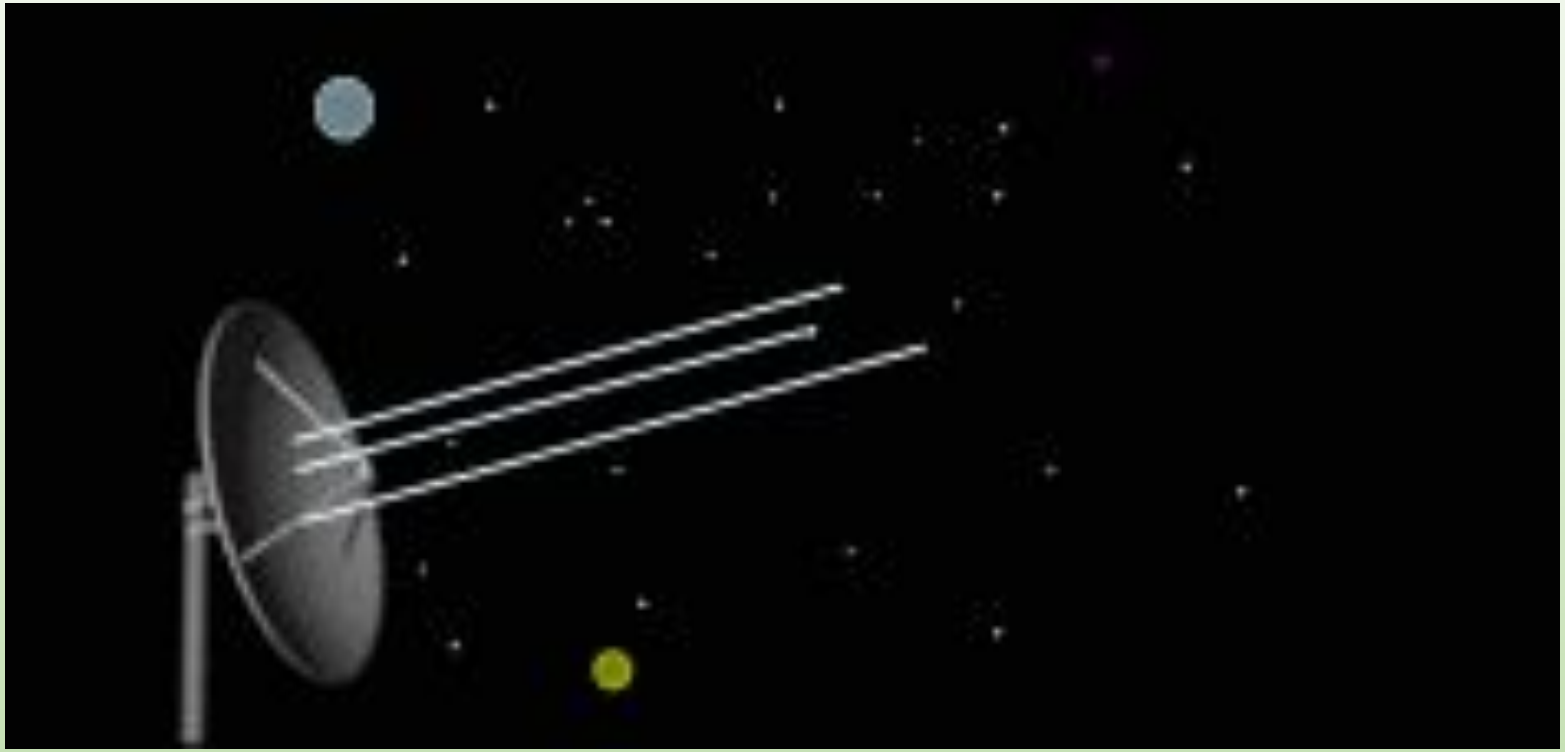

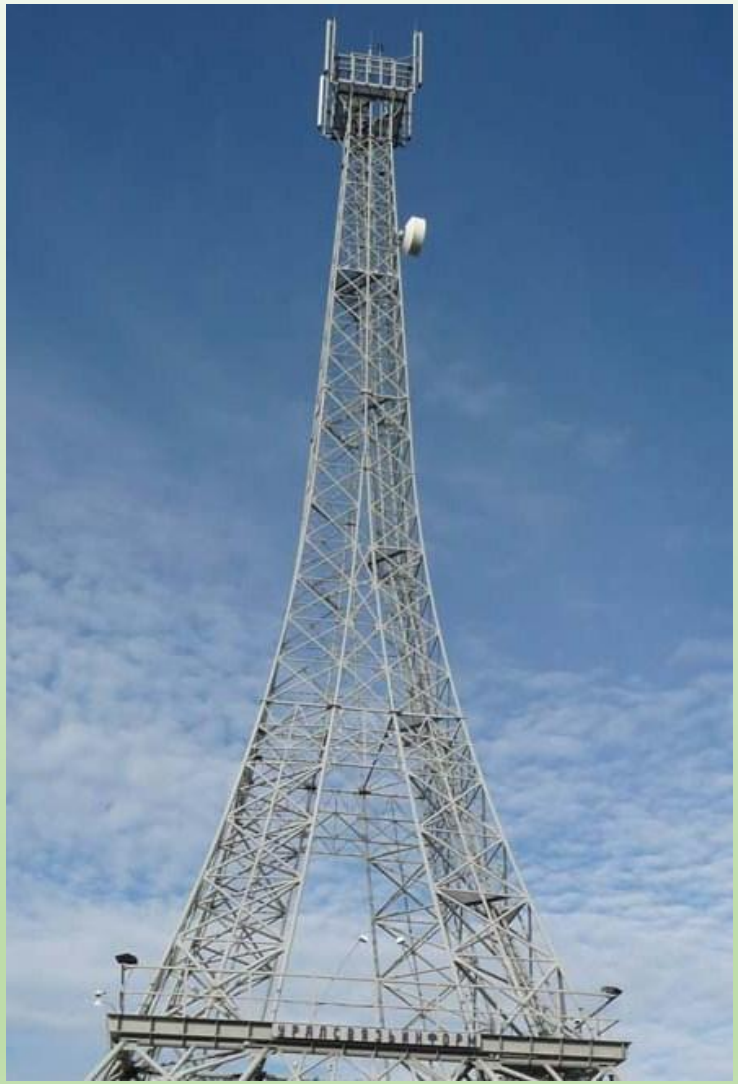

Парижской академией наук была даже установлена премия в 100000 франков тому, кто первый установит связь с обитателями других планет. Было решено передать обитателям Марса сигнал в виде теоремы Пифагора.

Для всех очевидно, что математический факт, выражаемый теоремой Пифагора имеет место всюду и поэтому этот сигнал должны понять все.

Мобильная связь

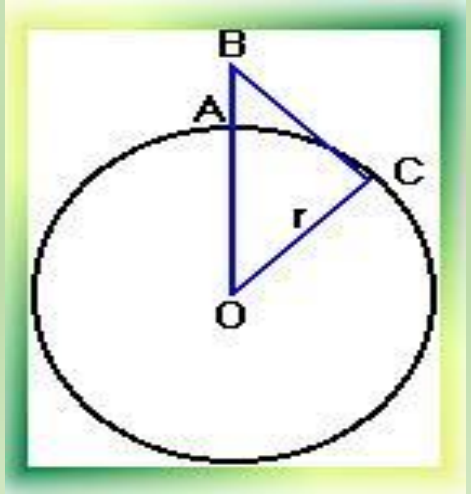

Какую наибольшую высоту должна иметь антенна мобильного оператора, чтобы передачу можно было принимать в радиусе R=200 км? (радиус Земли равен 6380 км.)

СПАСИБО ЗА ВНИМАНИЕ!