МОУ СОШ №14, п.Пятигорский,
Ставропольский край

ЛАБОРАТОРНО – ПРАКТИЧЕСКАЯ РАБОТА ПО МАТЕМАТИКЕ

Тема:

Отрезок

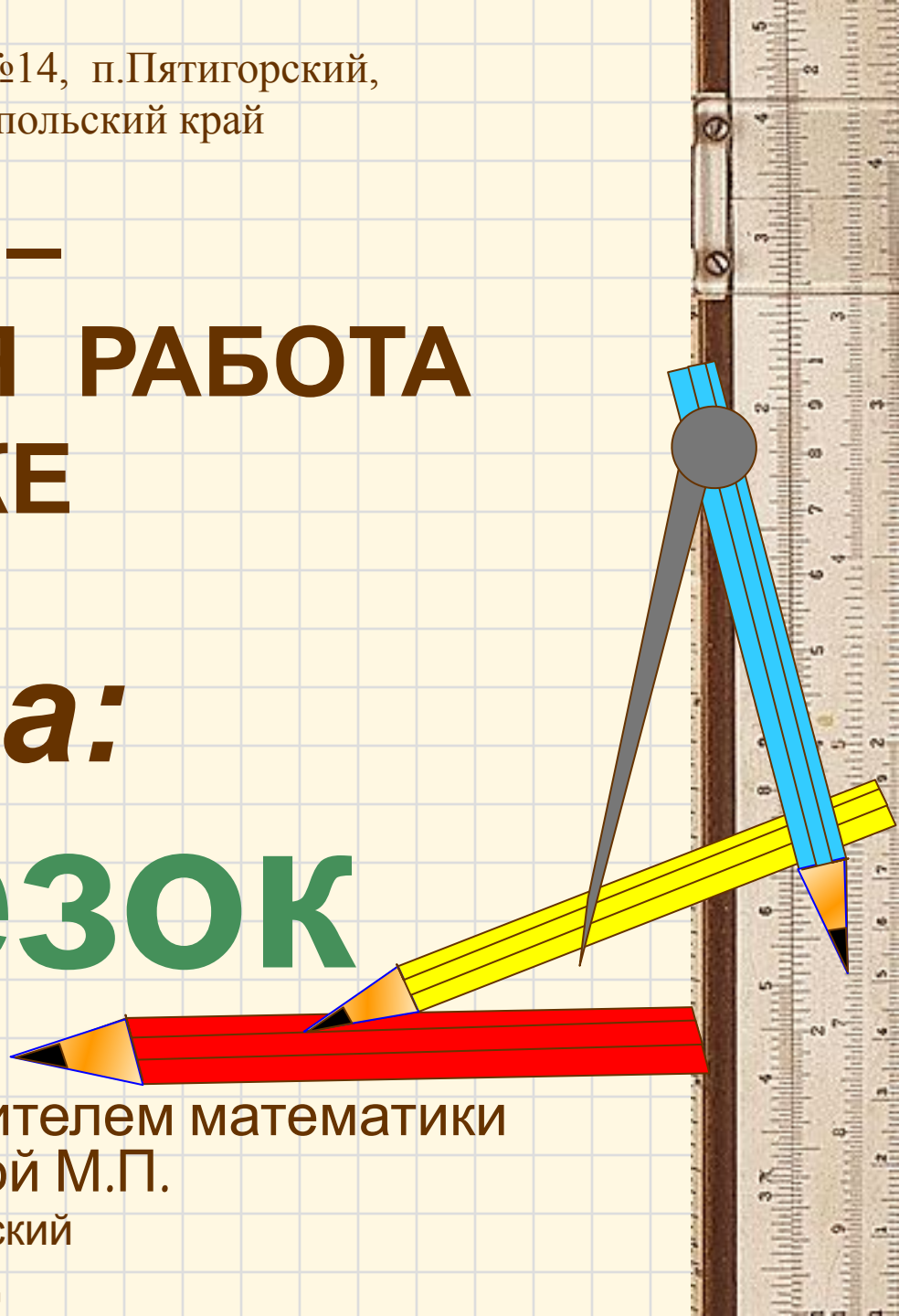

Материал составлен учителем математики
Вихлянцевой М.П.

П.Пятигорский

2011 год

Цель: Установить, что отрезок является кратчайшим расстоянием между точками.

Научиться определять длину отрезка и строить равные отрезки.

Оборудование: Линейка, карандаши простой и красный, бумага.

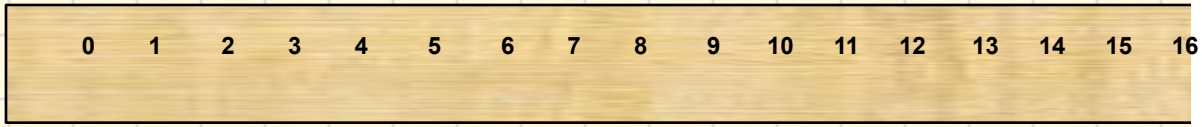

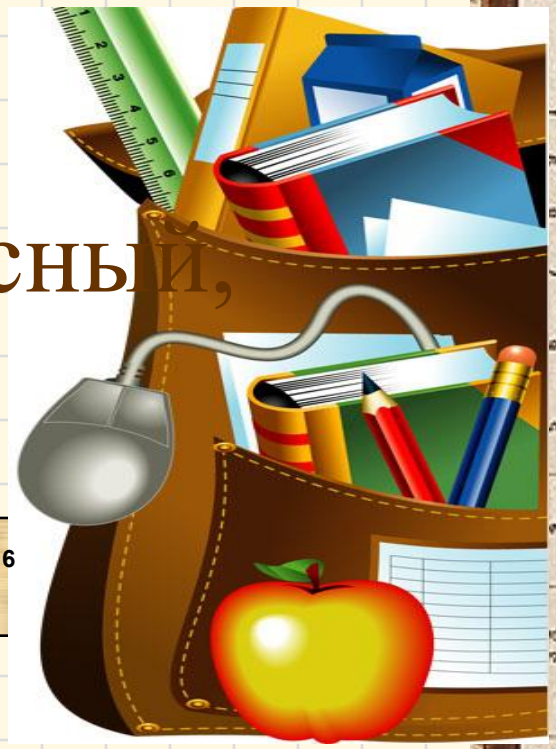

Ход работы.

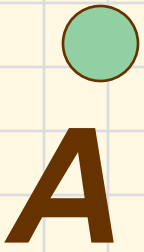

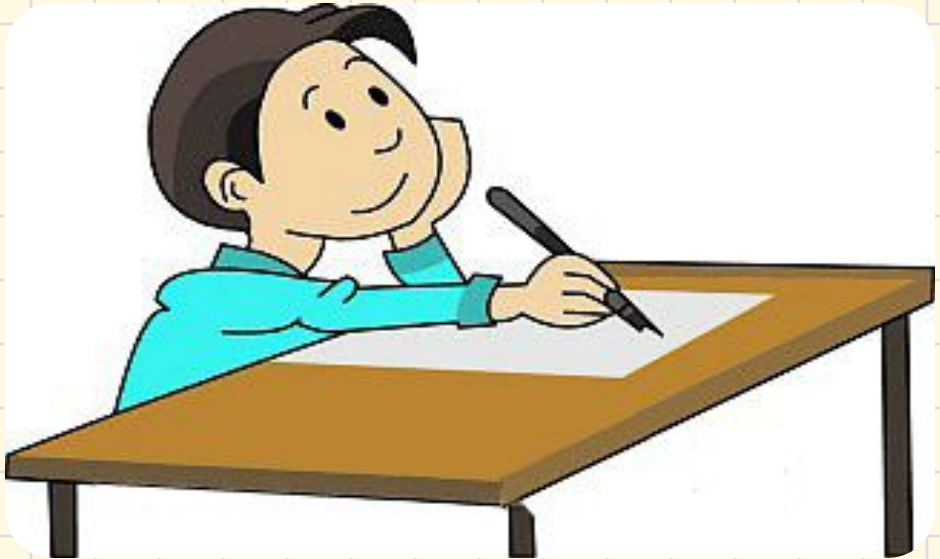

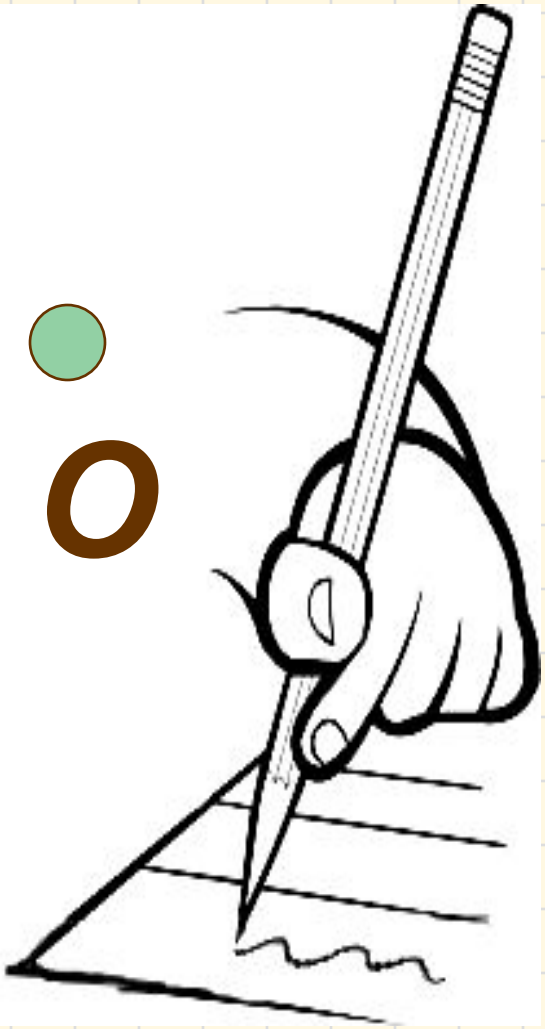

.Отметьте какие – нибудь точки *А* и *О.*

2. Соедините их любой линией.
3.

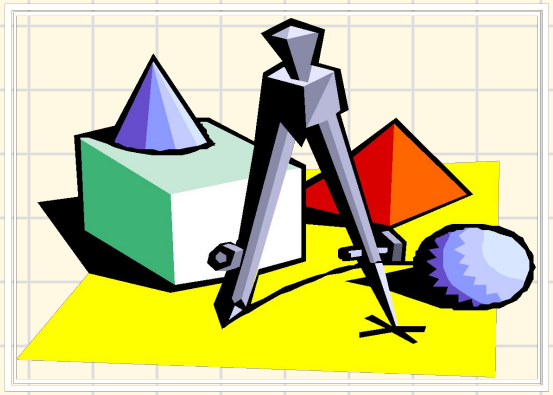

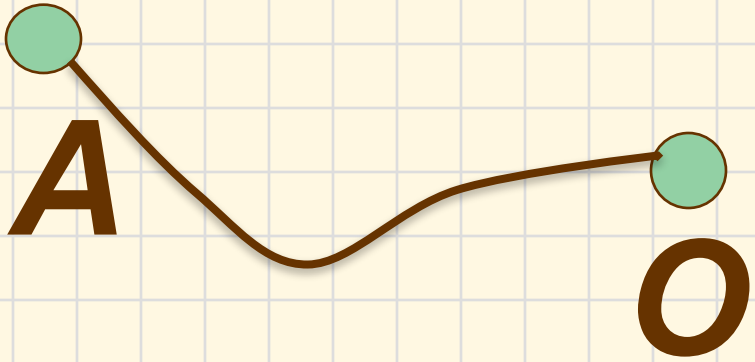

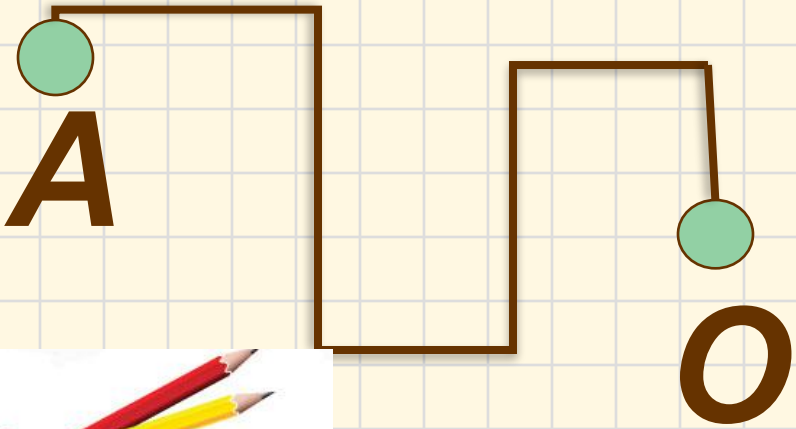

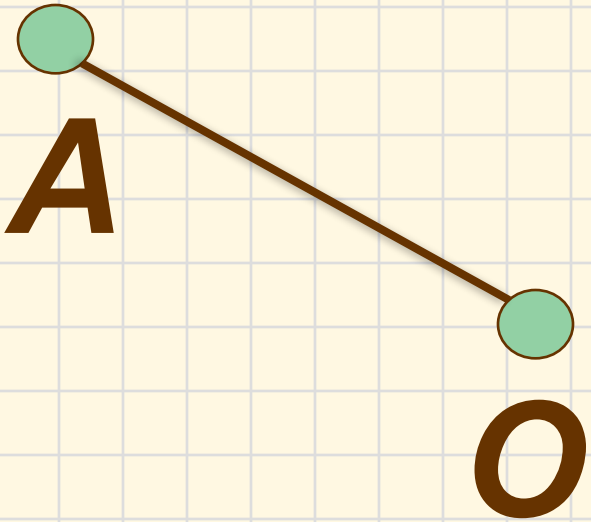

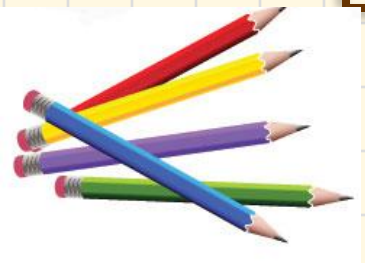

Соедините их еще двумя другими линиями.

4.

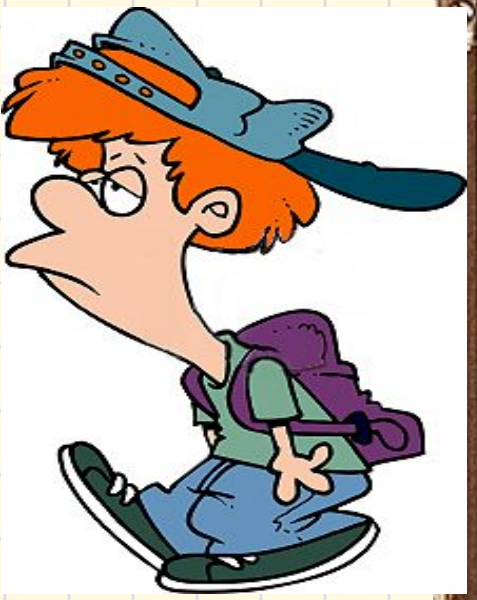

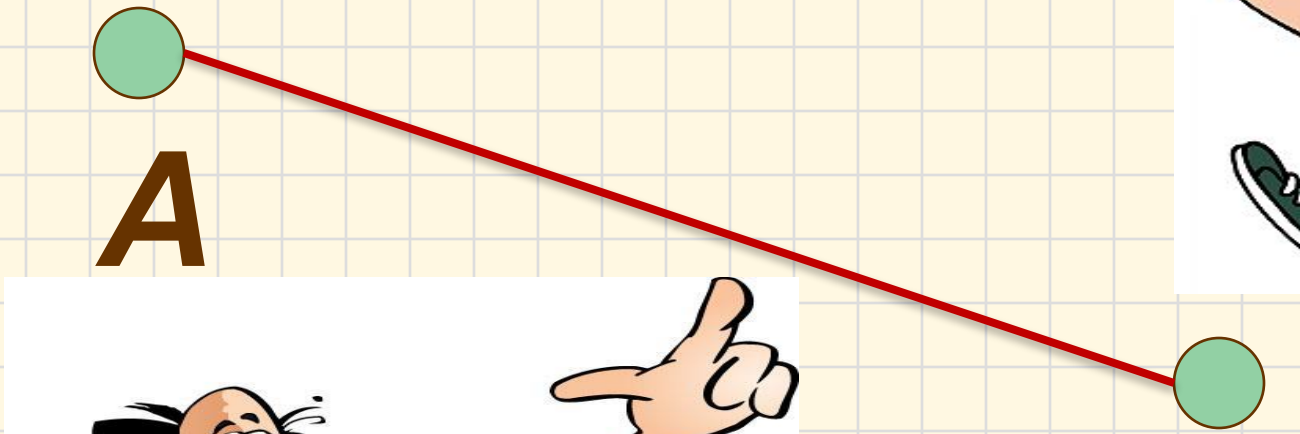

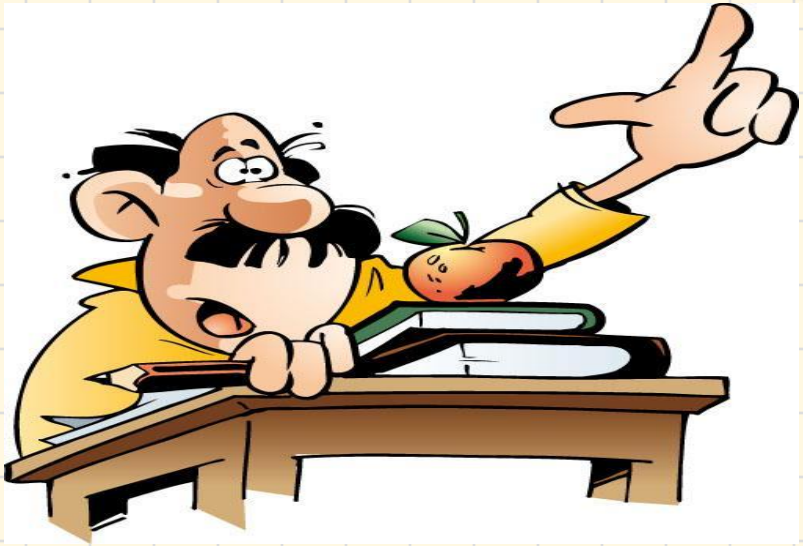

Выберите из всех изображений линии, соединяющих точки *А* и *О*, самую короткую и обведите ее красным карандашом.

5. Изображен ли у вас кратчайший путь из точки *А* в точку *О?* Если нет, то изобразите его.

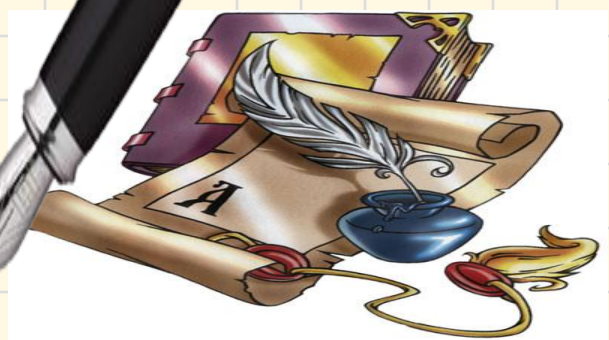

–**Вывод:** ***У нас получилось, что отрезок, соединяющий точки А и О, короче любой другой линии, соединяющей эти же точки.***

6.

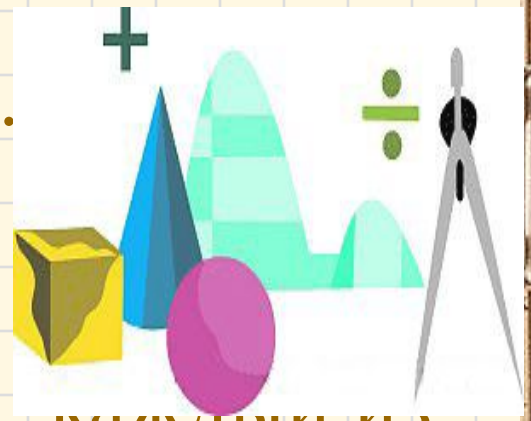

Измерьте длину отрезка *AO*.

AO = 7 см.

7.

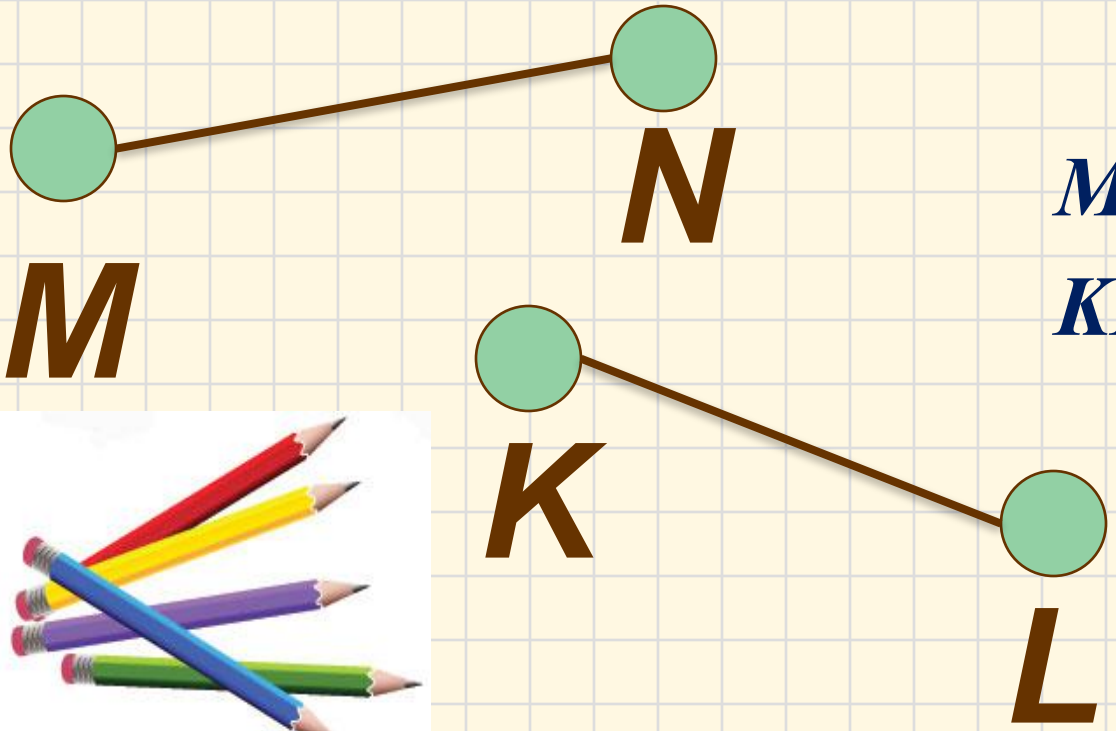

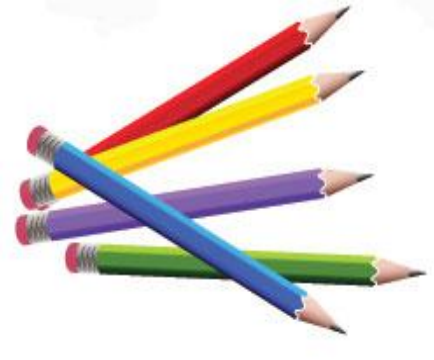

Изобразите еще два отрезка, каждый из которых равен отрезку *AO*.

MN = 7 см

KL = 7 см

8.

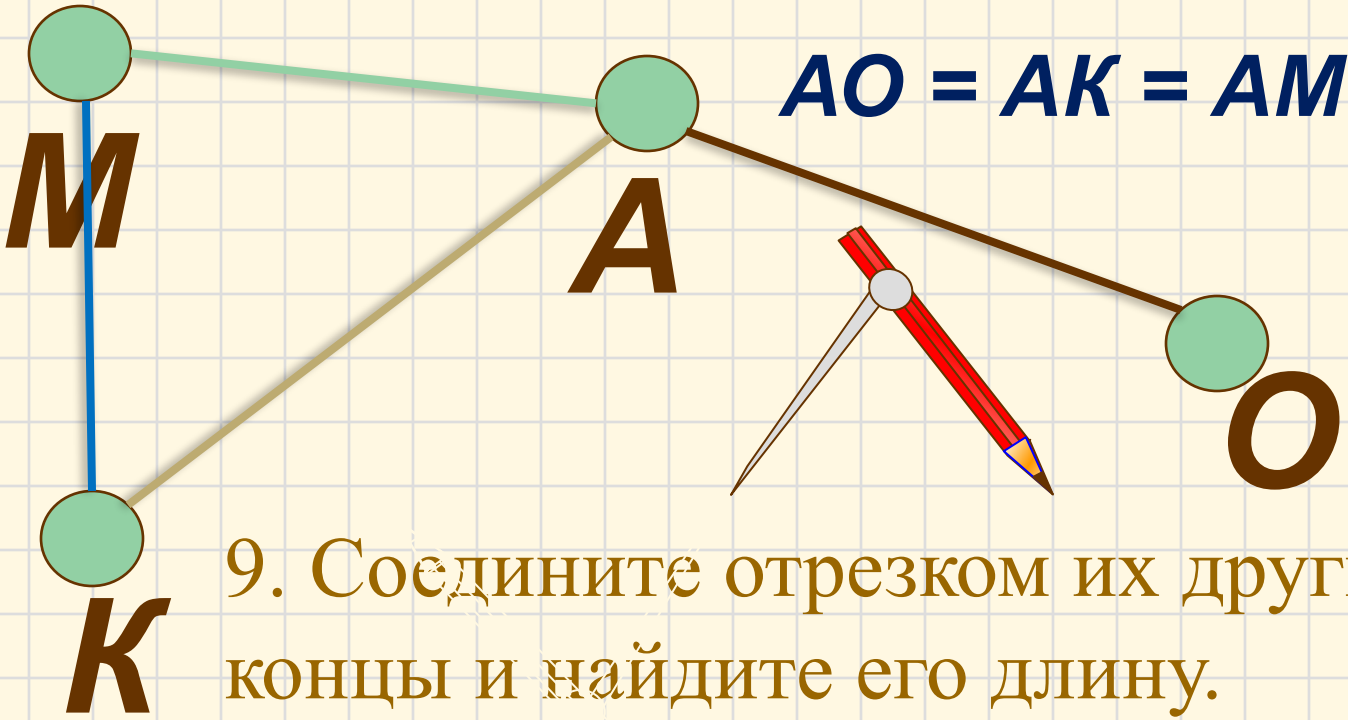

Начертите два отрезка, каждый из которых равен отрезку *АО*, так, чтобы точка *А* была их общим концом.

АО = АК = АМ = 7 см

9.

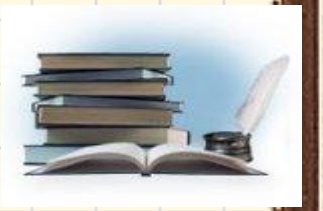

Соедините отрезком их другие концы и найдите его длину.

МК =

11.

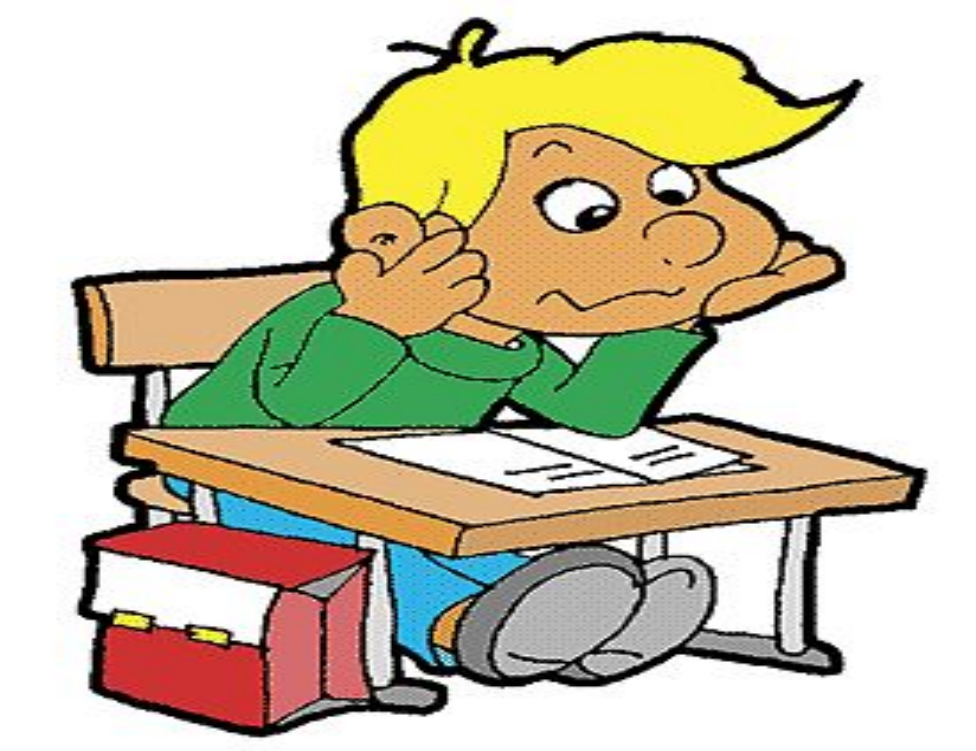

Придумайте, как построить два равных отрезка с общим концом в одной точке, чтобы отрезок, соединяющий их другие концы, был равен им.