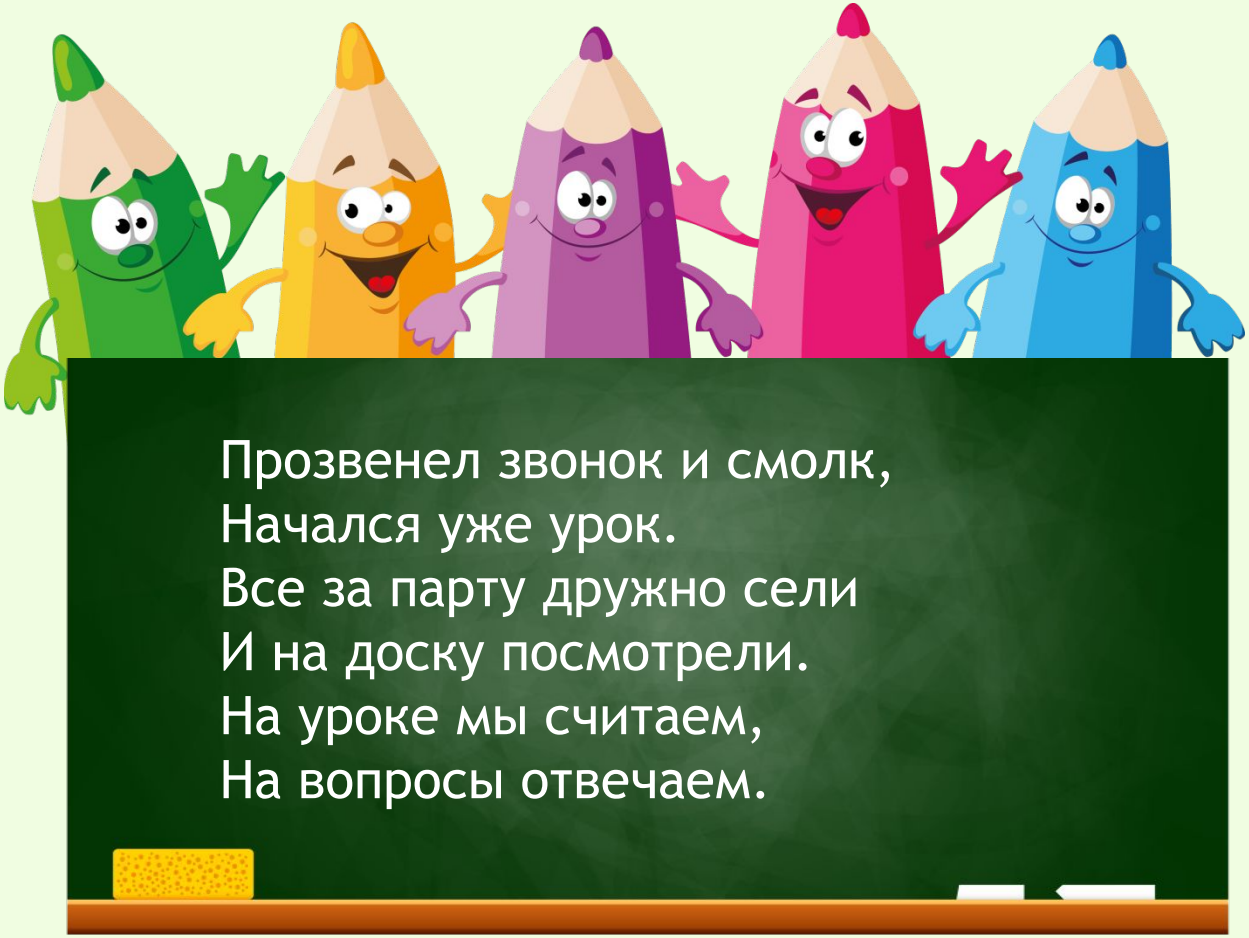
Прозвенел звонок и смолк,
Начался уже урок.
Все за парту дружно сели
И на доску посмотрели.
На уроке мы считаем,
На вопросы отвечаем.

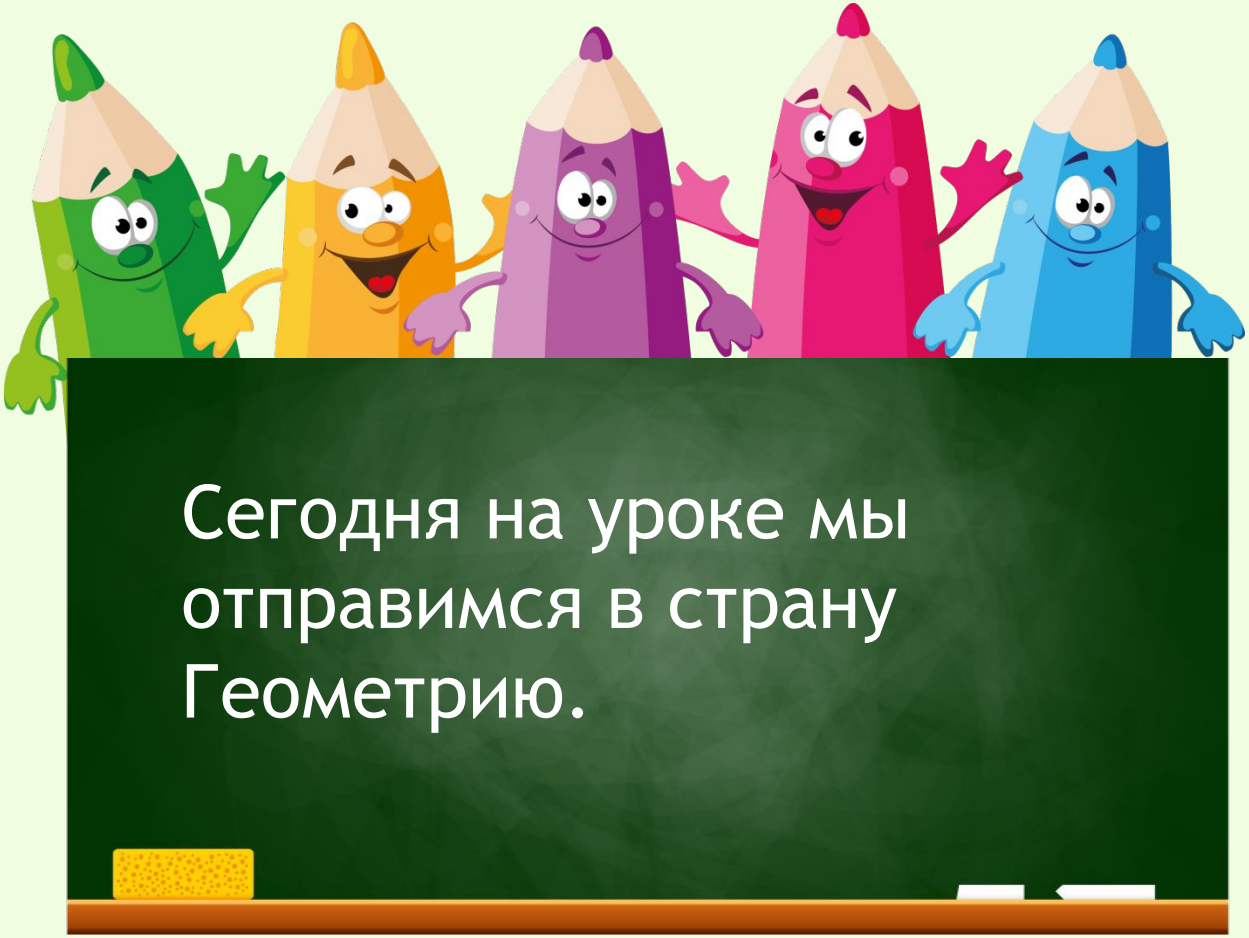
Сегодня на уроке мы отправимся в страну Геометрию.

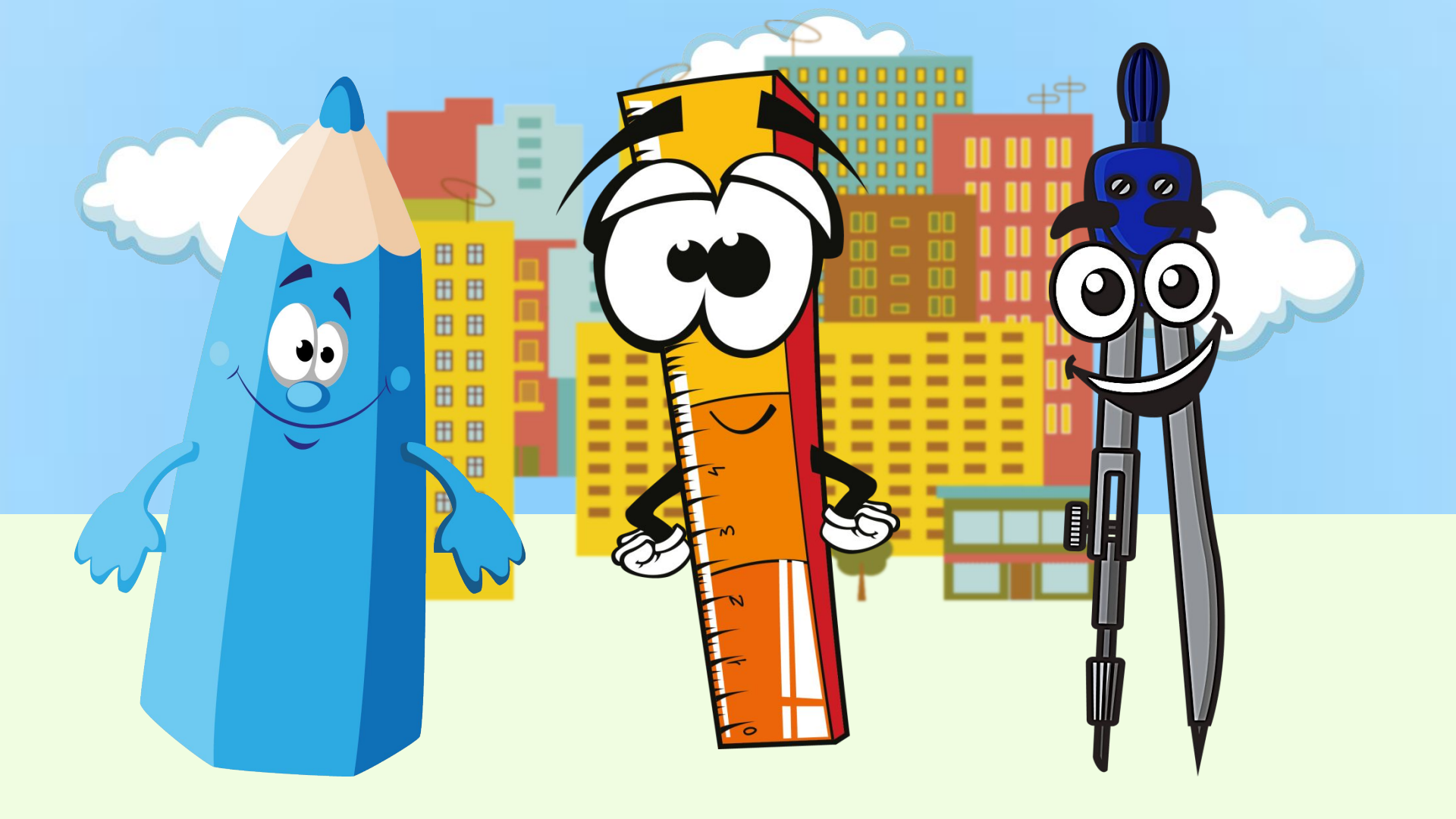

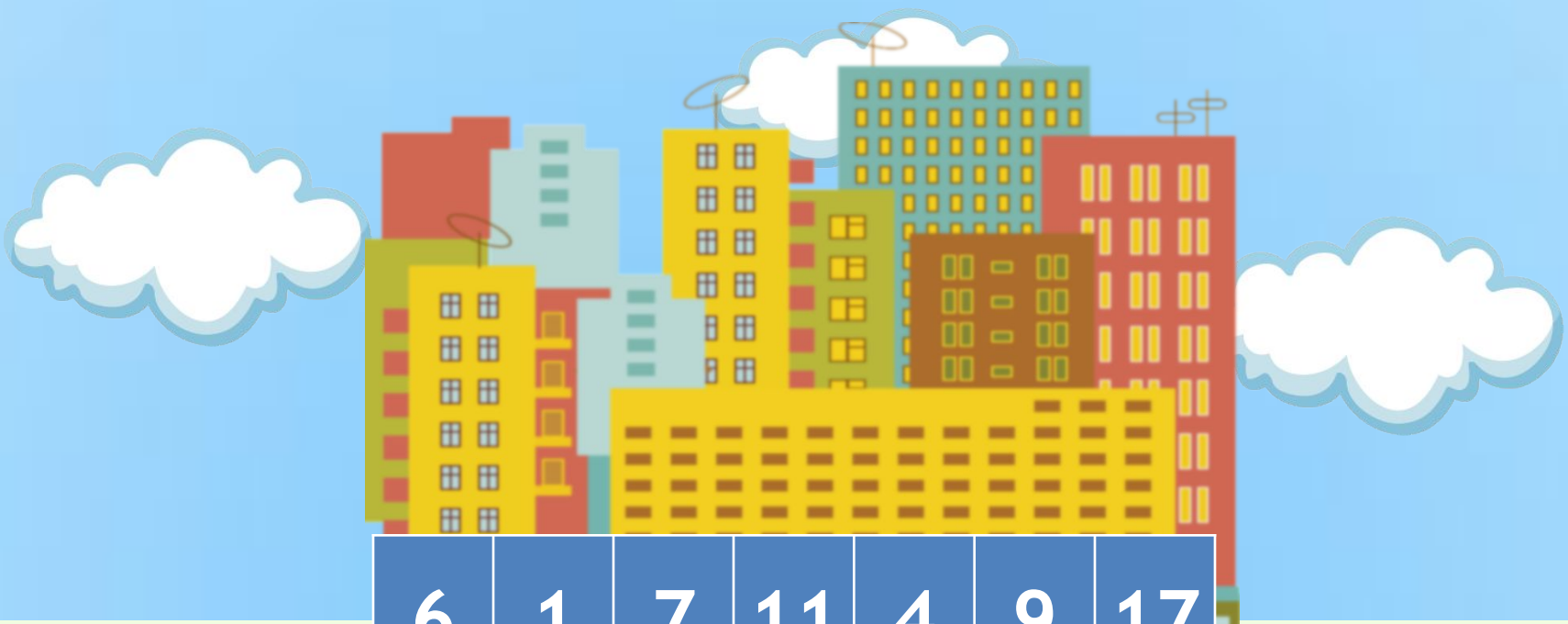

| | | | | | | |
|---|---|---|---|---|---|---|
| 6 | 1 | 7 | 11 | 4 | 9 | 17 |
| а | д | м | т | и | е | р |

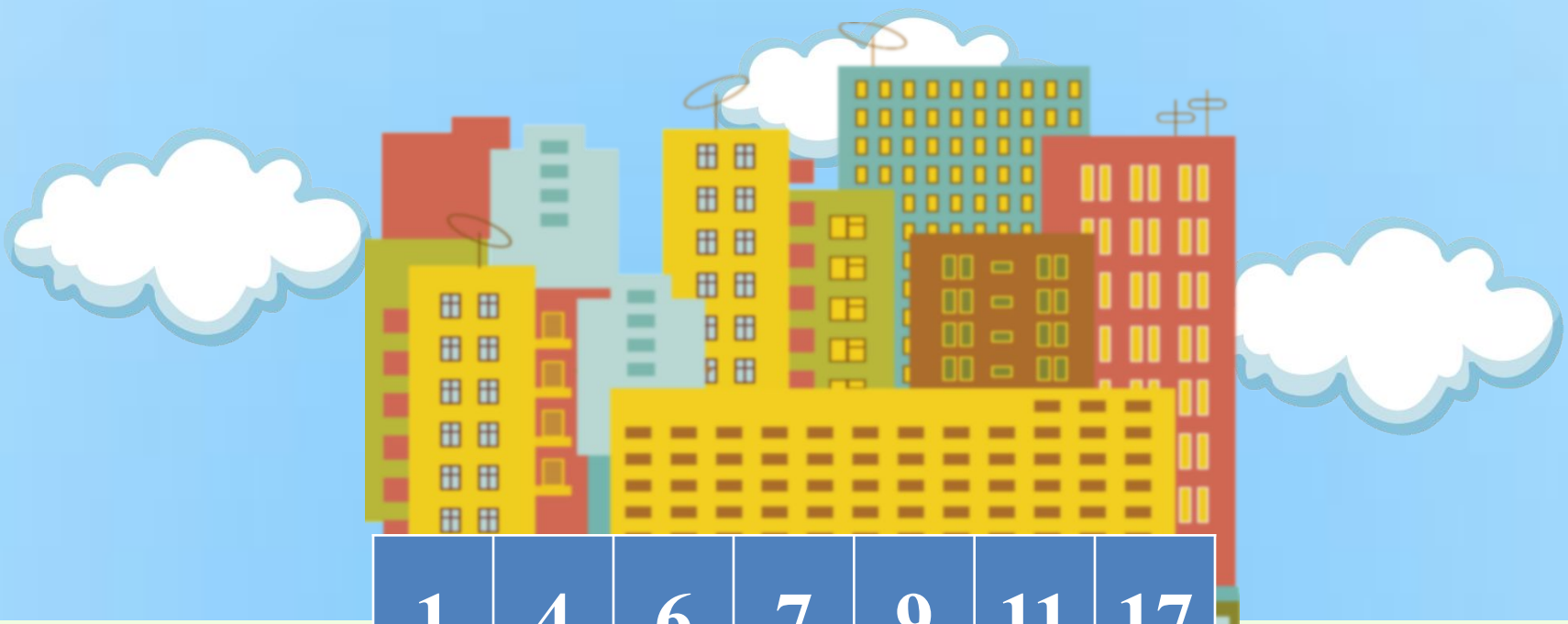

| 1 | 4 | 6 | 7 | 9 | 11 | 17 |
|---|---|---|---|---|---|---|
| д | и | а | м | е | т | р |

# Что изучает наука геометрия?

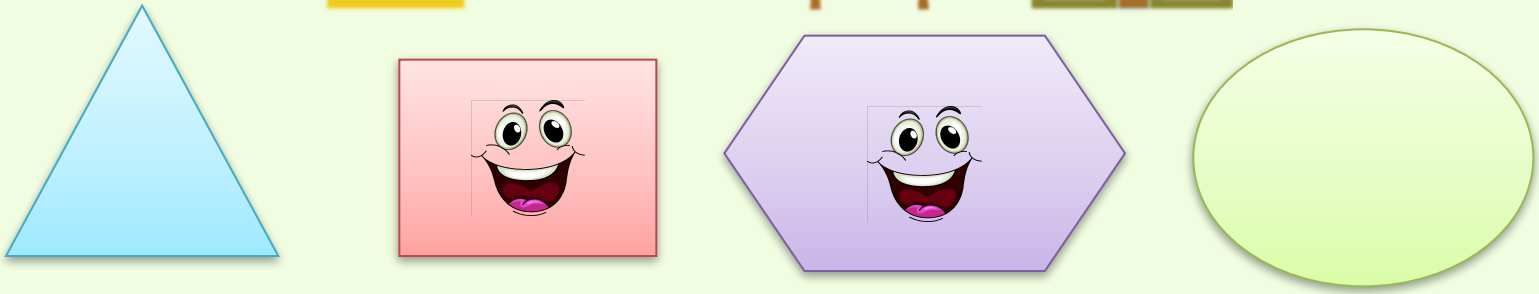

Геометрия изучает различные геометрические фигуры и действия с ними.

# Отгадайте загадку.

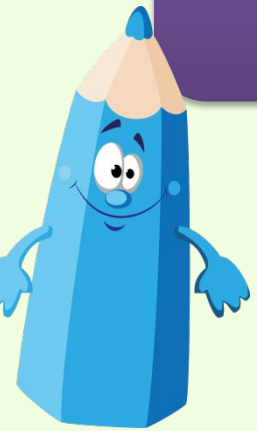

Вот четыре стороны
И они всегда равны.
А фигура та, ребята,
Называется…

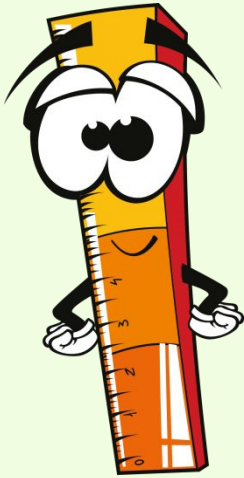

# Отгадайте загадку.

Вот четыре стороны
И они всегда равны.
А фигура та, ребята,
Называется квадратом.

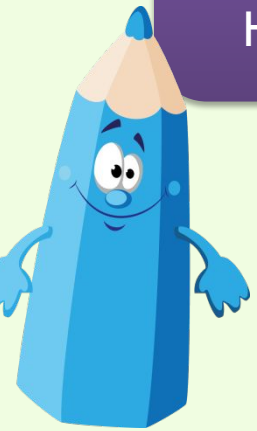

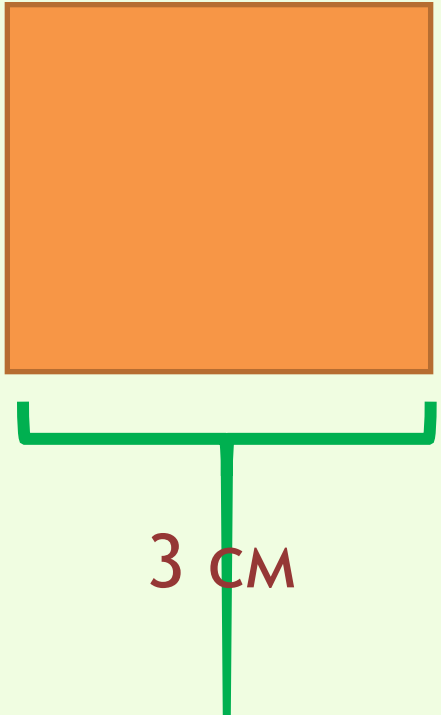


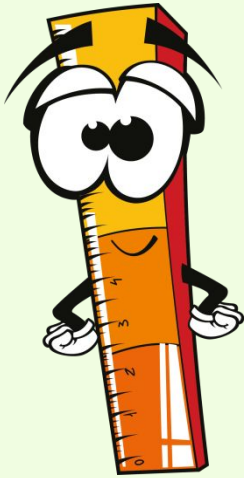

# Отгадайте загадку.

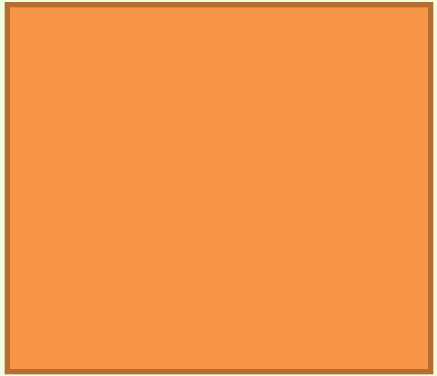

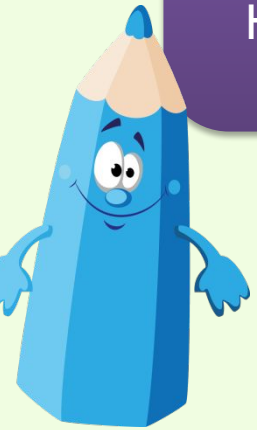

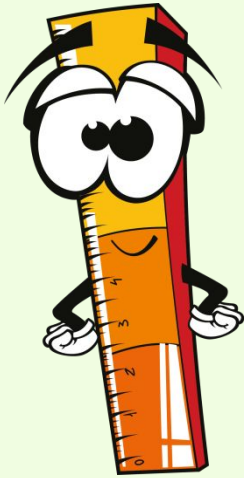

Растянули мы квадрат
И представили на взгляд.
На кого он стал похожим
Или с чем-то очень схожим?
Не кирпич, не треугольник –
Стал квадрат…

# Отгадайте загадку.

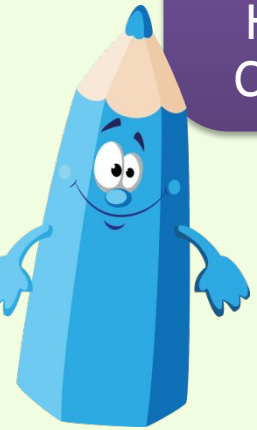

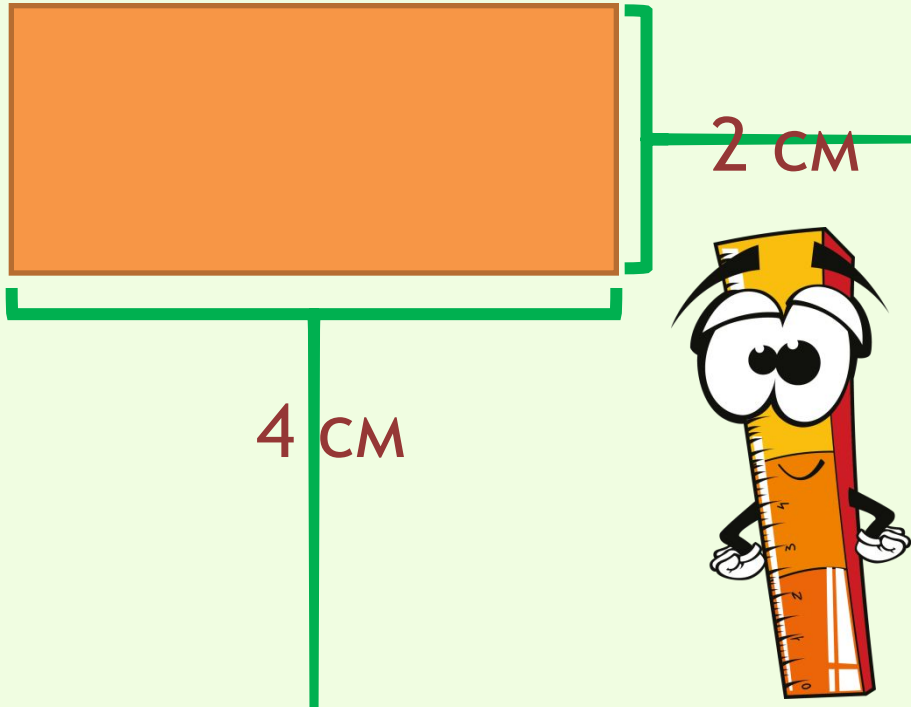

Растянули мы квадрат
И представили на взгляд.
На кого он стал похожим
Или с чем-то очень схожим?
Не кирпич, не треугольник -
Стал квадрат прямоугольник.

# Отгадайте загадку.

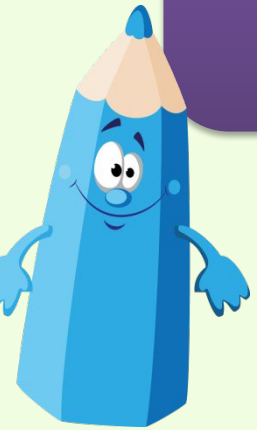

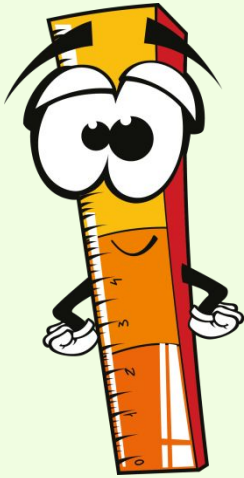

Часть от линии возьмём
И фигуру назовём
Не куском — уж слишком резко,
А, наверное, …

# Отгадайте загадку.

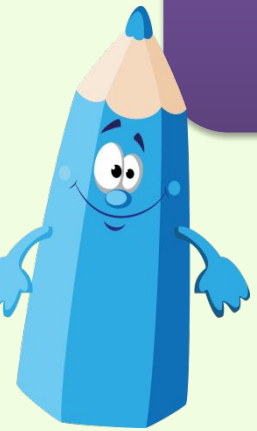

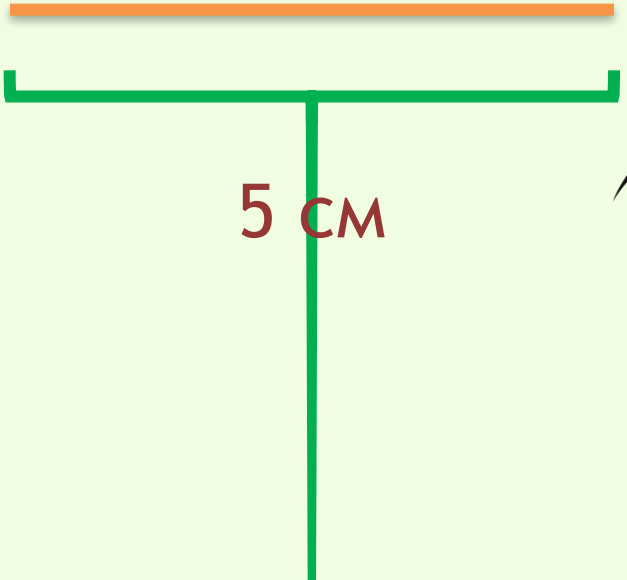

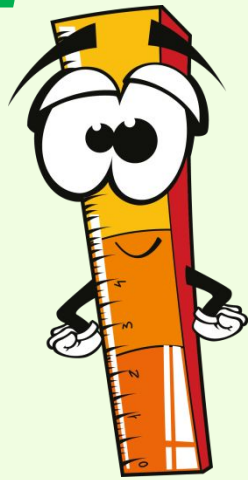

Часть от линии возьмём
И фигуру назовём
Не куском — уж слишком резко,
А, наверное, отрезком.

# Отгадайте загадку.

И в тетради начерти
Три угла. Три стороны
Меж собой соедини.
Получился не угольник,
А красивый…

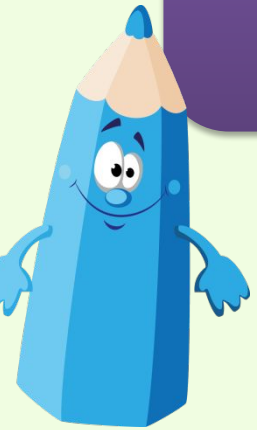

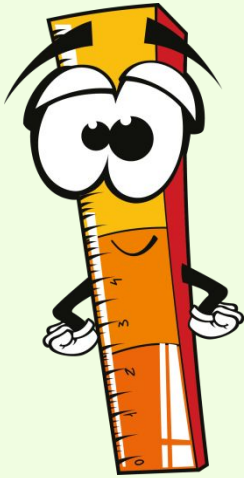

# Отгадайте загадку.

И в тетради начерти
Три угла. Три стороны
Меж собой соедини.
Получился не угольник,
А красивый треугольник.

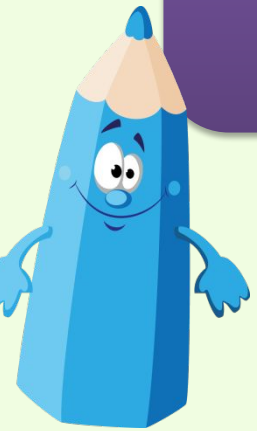

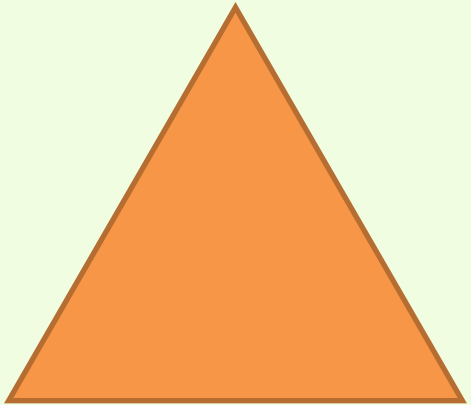

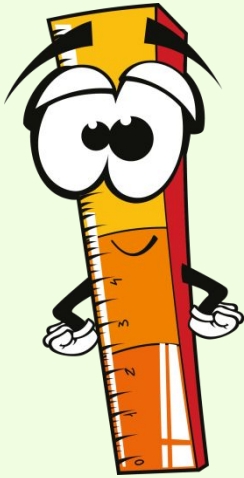

# Отгадайте загадку.

Прикатилось колесо,
Ведь похожее оно,
Как наглядная натура
Лишь на круглую фигуру.
Догадался, милый друг?
Ну, конечно, это…

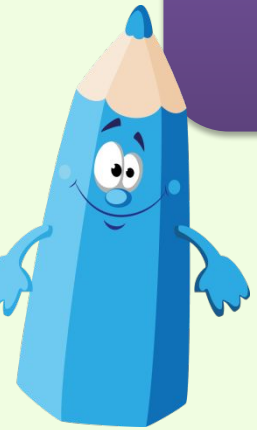

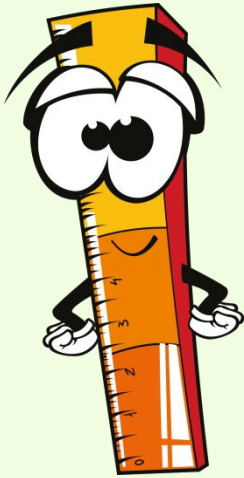

# Отгадайте загадку.

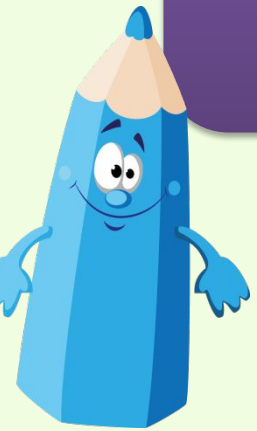

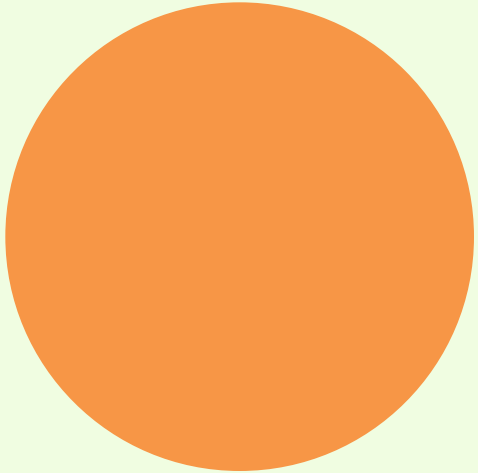

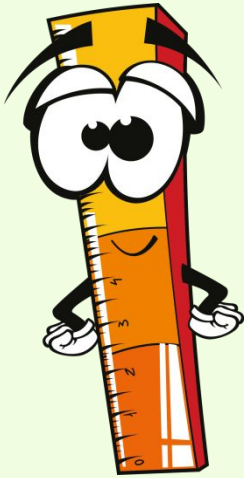

Прикатилось колесо,
Ведь похожее оно,
Как наглядная натура
Лишь на круглую фигуру.
Догадался, милый друг?
Ну, конечно, это круг.

# Отгадайте загадку.

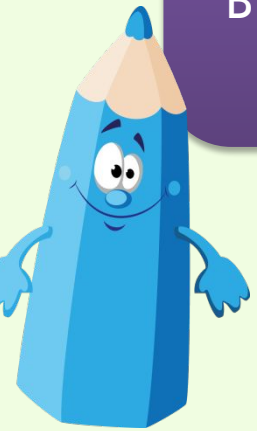

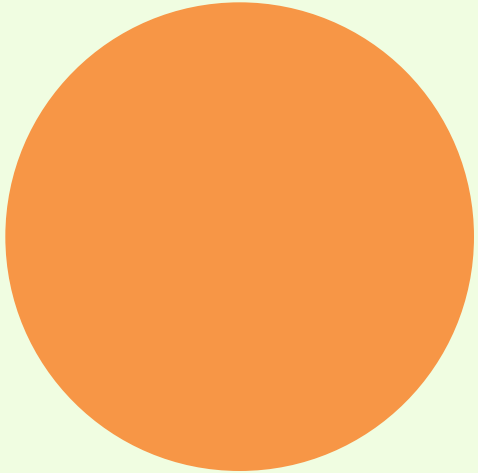

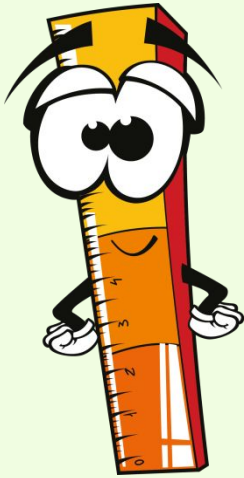

На фигуру посмотри
Вроде круг, но дело в том,
Что иначе мы зовём
Нарисованный кружок.
В чём секрет? Скажи, дружок!
Эта странная наружность
Называется…

# Отгадайте загадку.

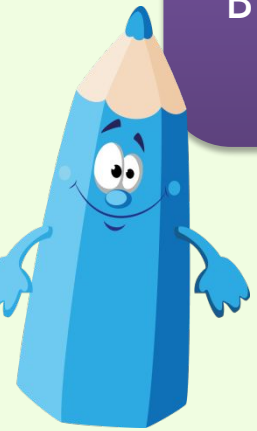

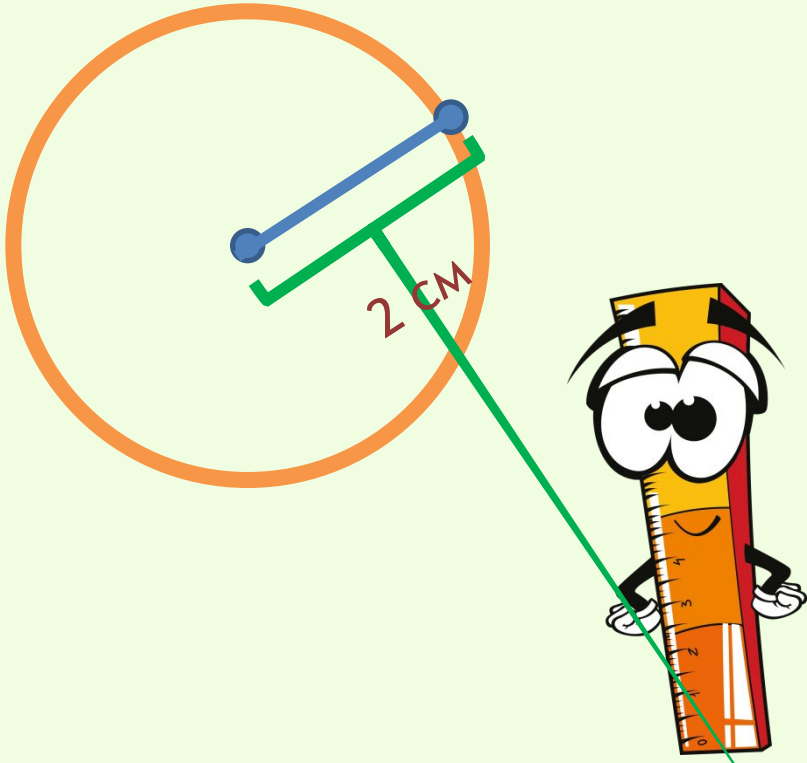

На фигуру посмотри
Вроде круг, но дело в том,
Что иначе мы зовём
Нарисованный кружок.
В чём секрет? Скажи, дружок!
Эта странная наружность
Называется окружность.

# R — радиус

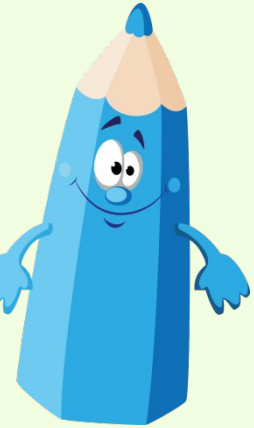

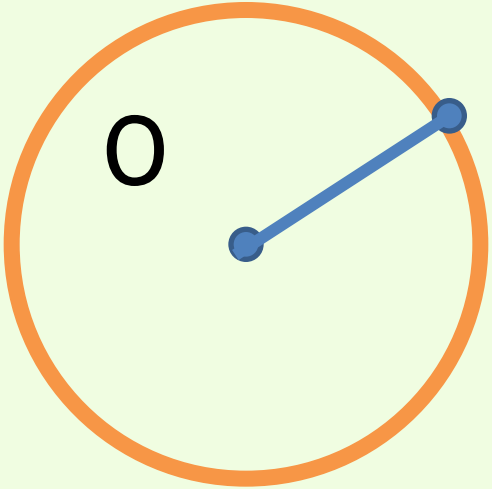

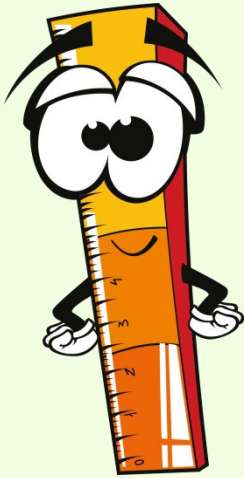

Радиус окружности — отрезок, соединяющий центр окружности с точкой на окружности.

Диаметр — отрезок прямой, соединяющий две точки окружности и проходящий через центр окружности.

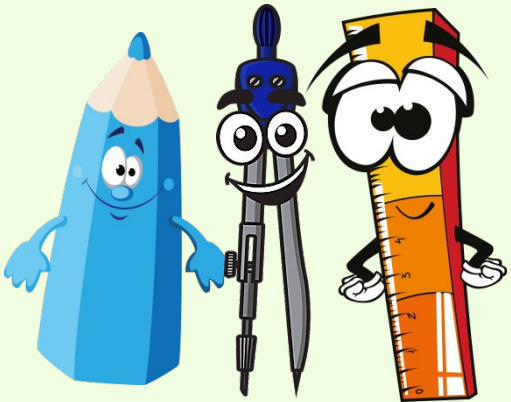

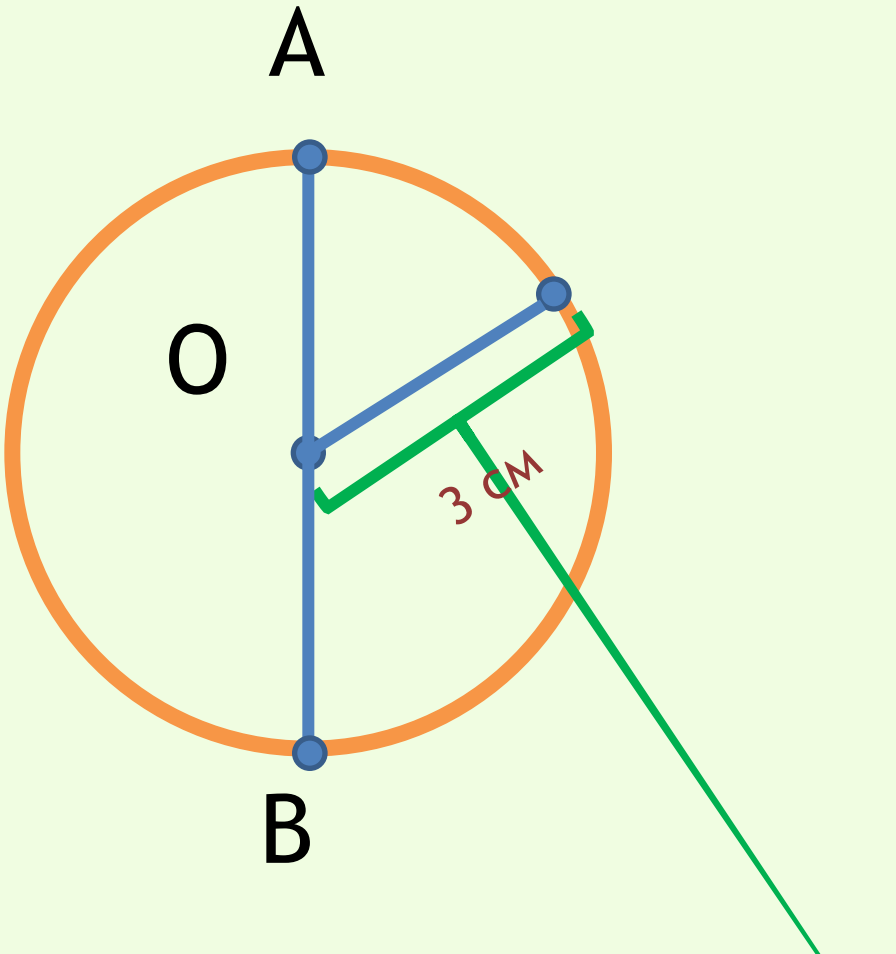

D — диаметр

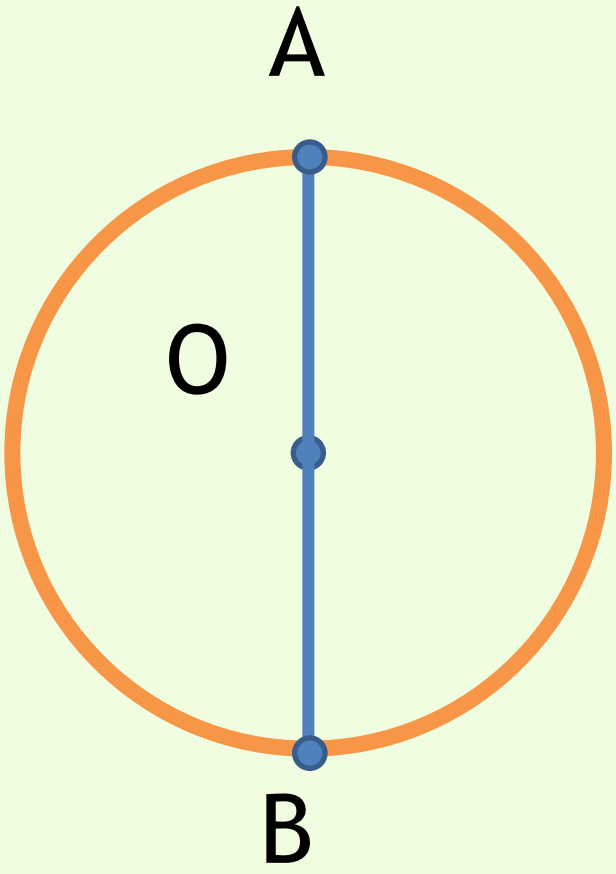


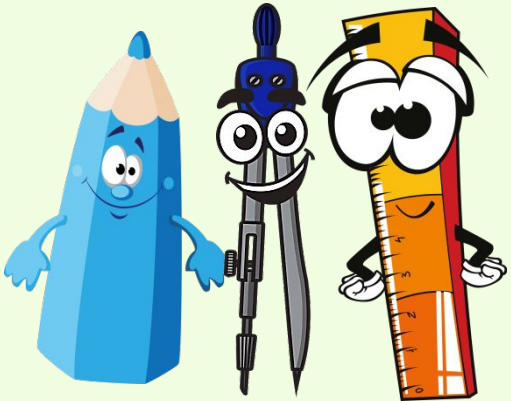

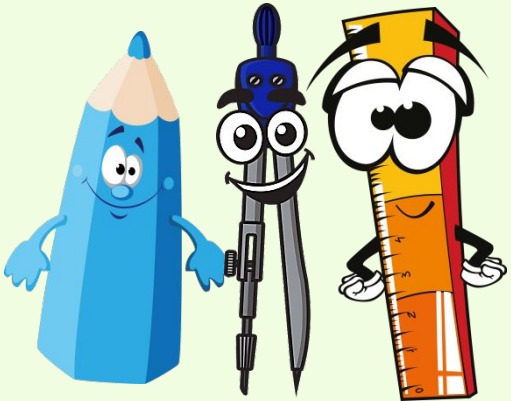

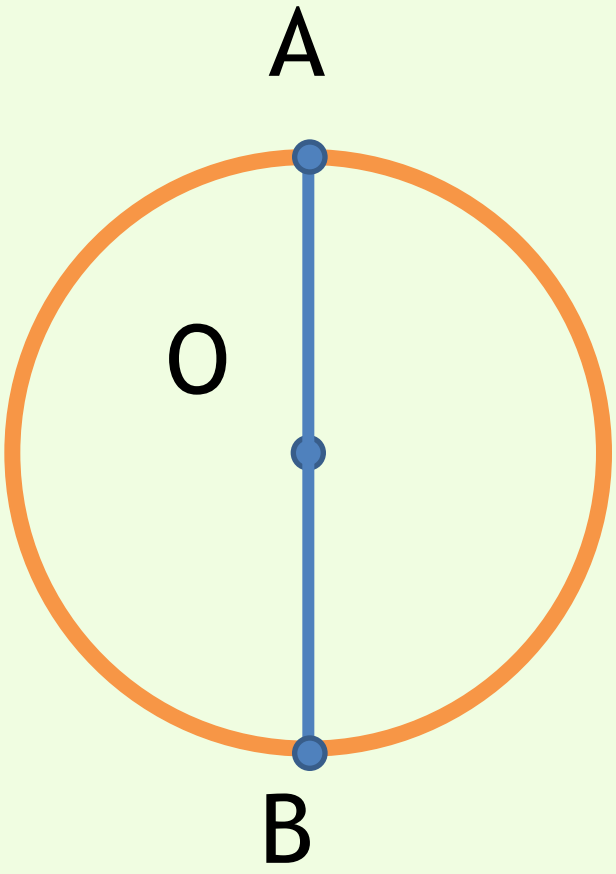

OA=3 см
OB=3 см
AO=OB

AB=6 см
AB — диаметр

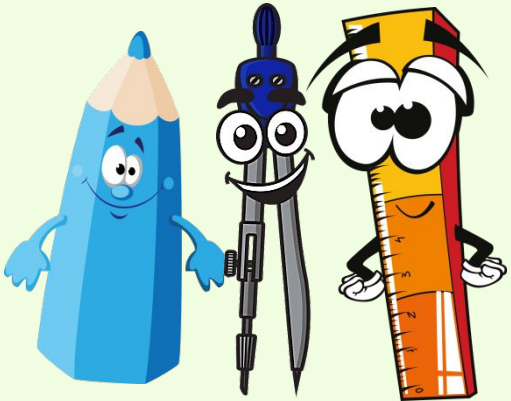

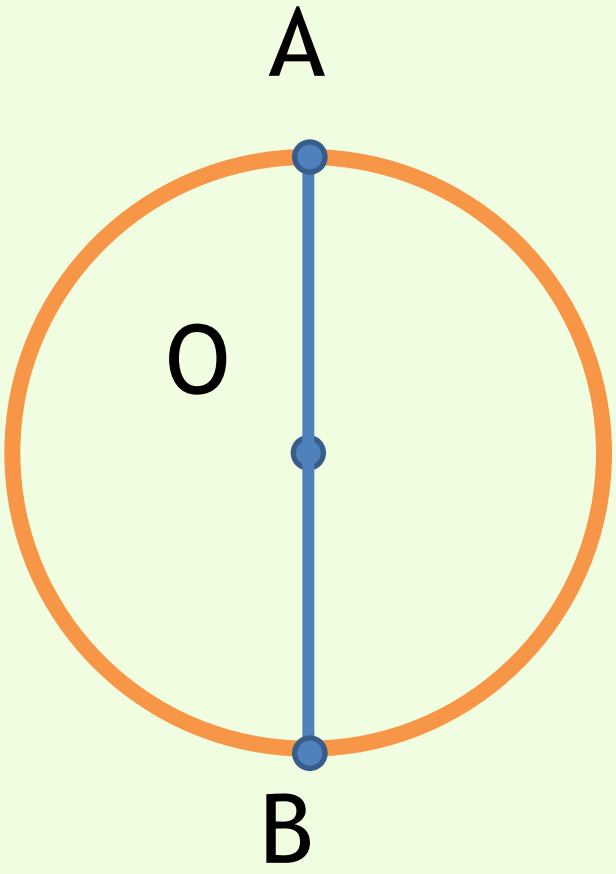

AB=CD

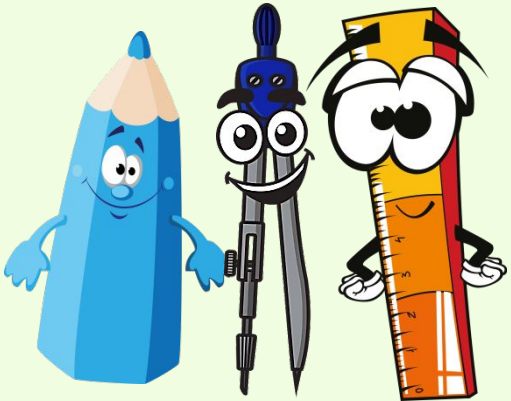

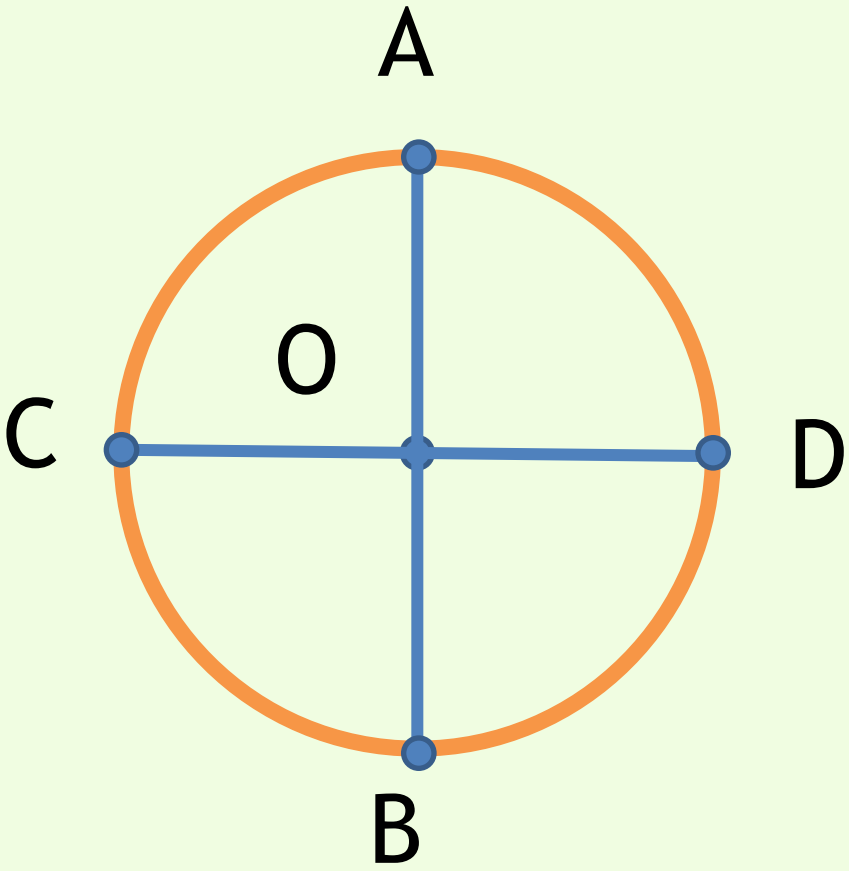

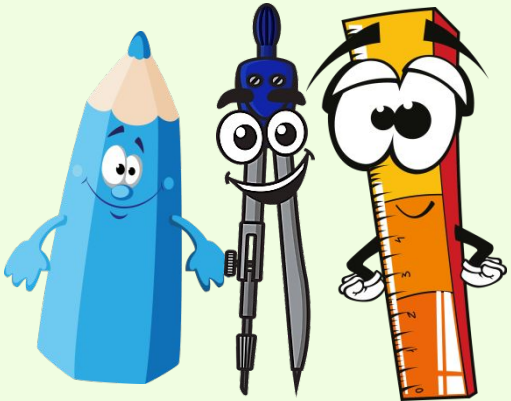

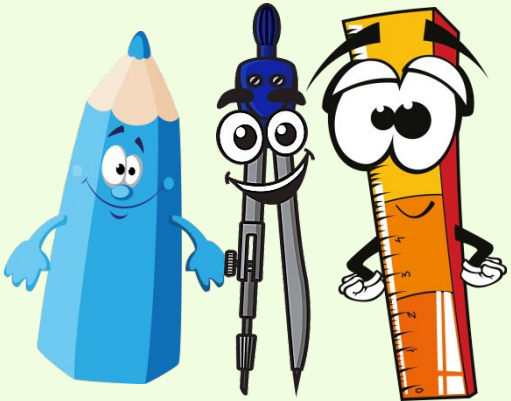

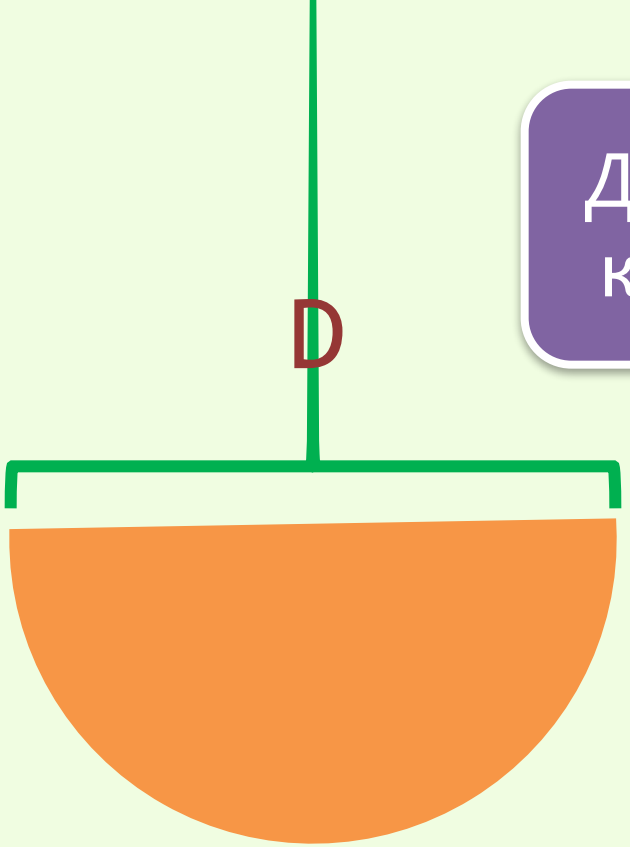


Диаметр делит круг пополам.

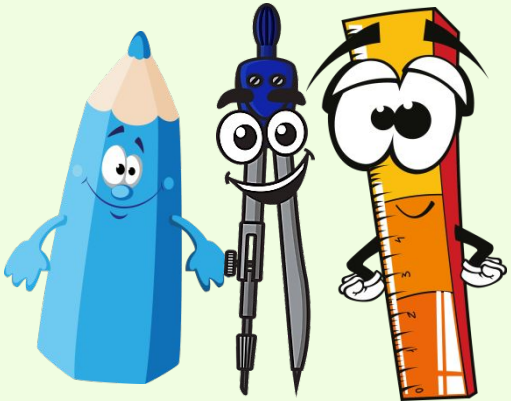

# Начертите окружность радиусом 4 см.

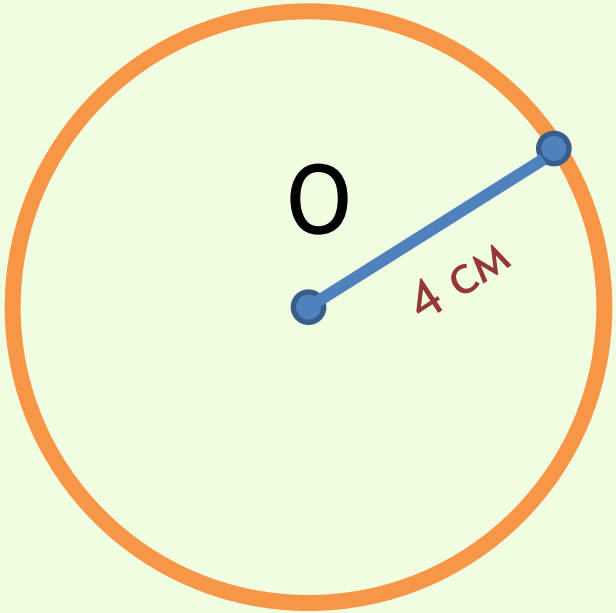

Проведите два произвольных диаметра, обозначив их латинскими большими буквами C и B.

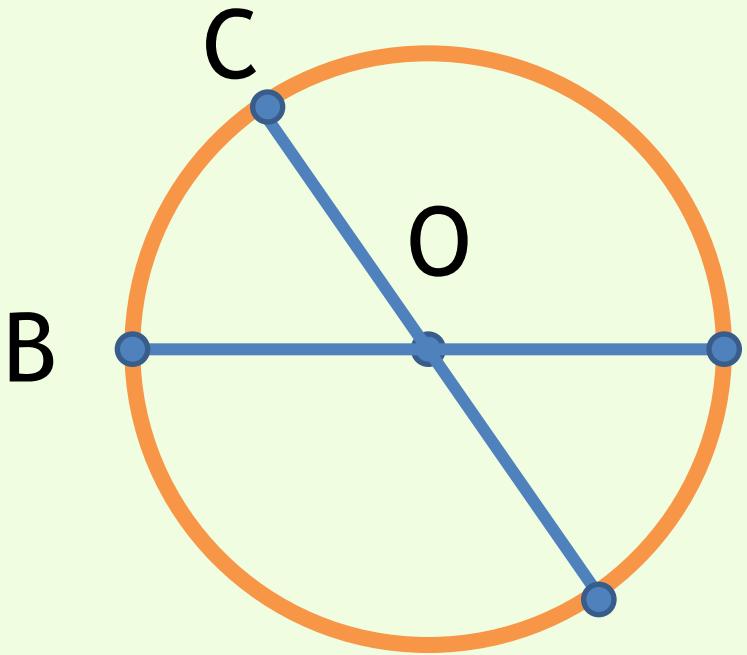

# Начертите 2 круга с разными центрами.

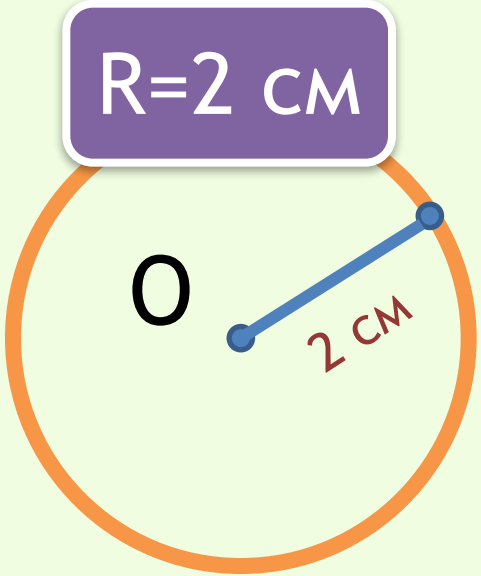


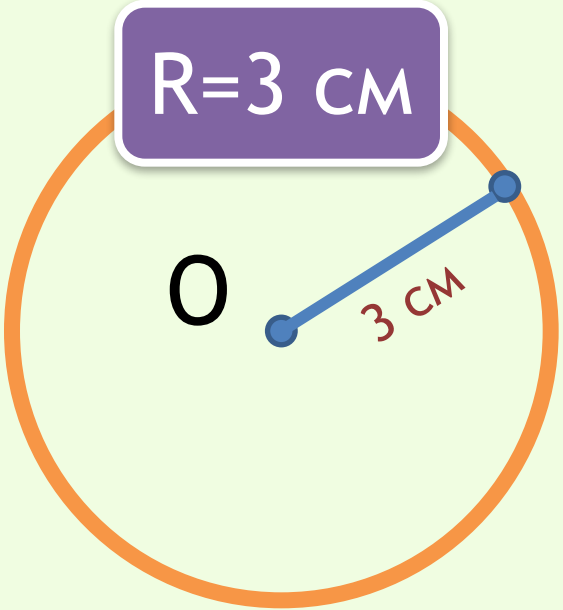

# Начертите 2 круга с одним и тем же центром.

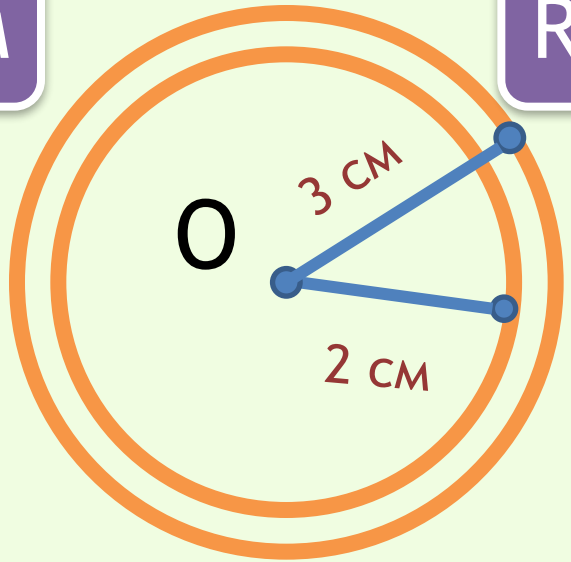

R=2 см

R=3 см

# Постройте окружность.

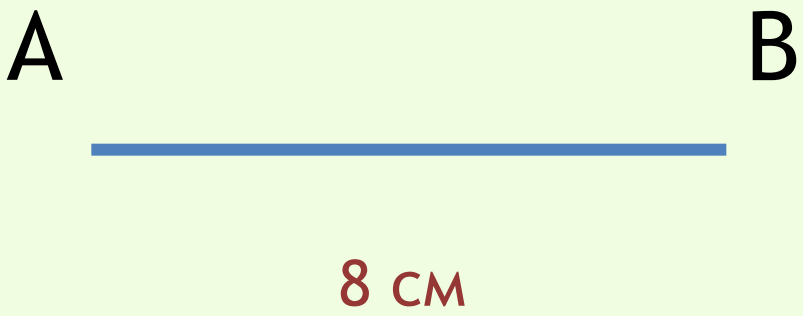


8:2=4 см

R=4 см

# Начертите окружность.

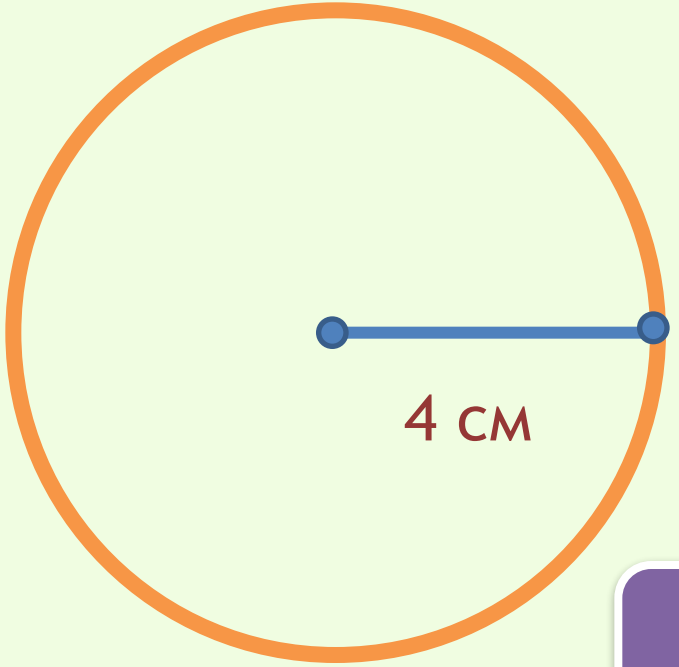


R=4 см

# Разделите окружность на 2 равные части.

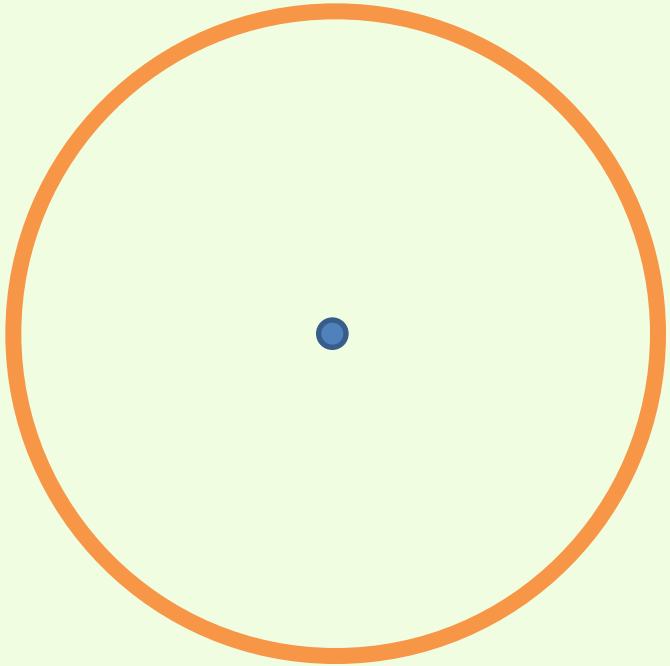

# Закрасьте 1/2 часть.

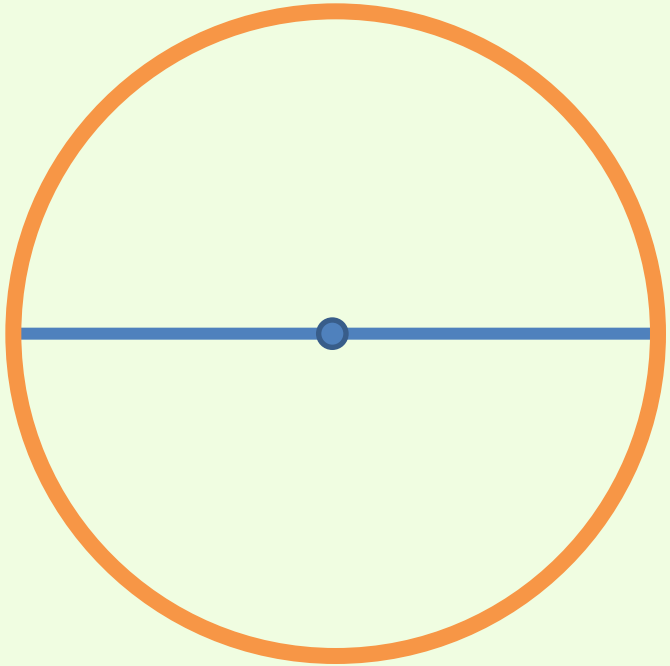

# Закрасьте 1/2 часть.

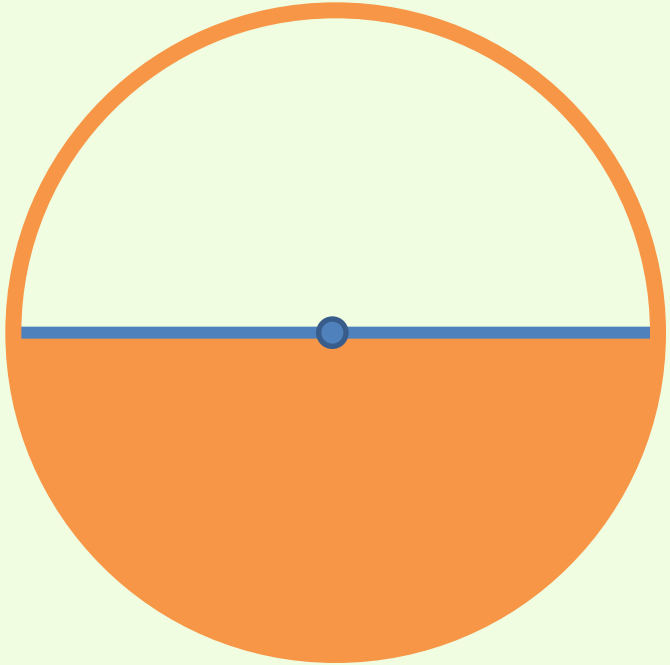

# Разделите окружность на 4 равные части.

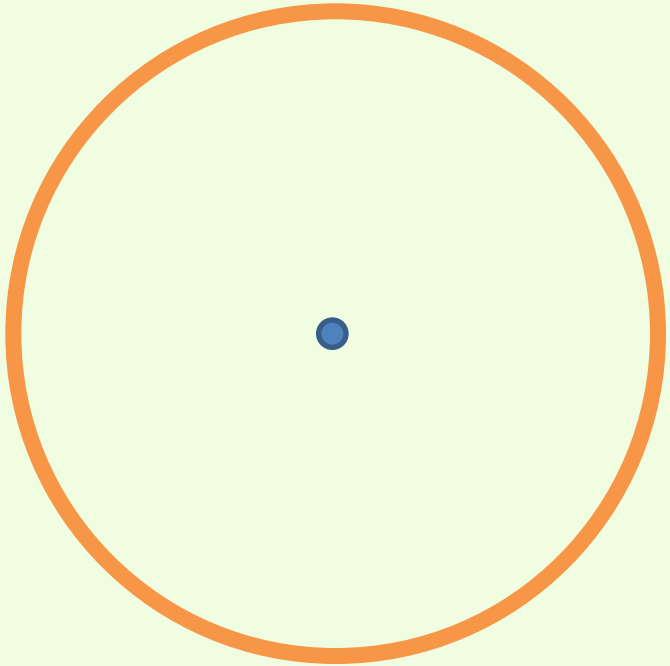

# Закрасьте 2/4 круга.

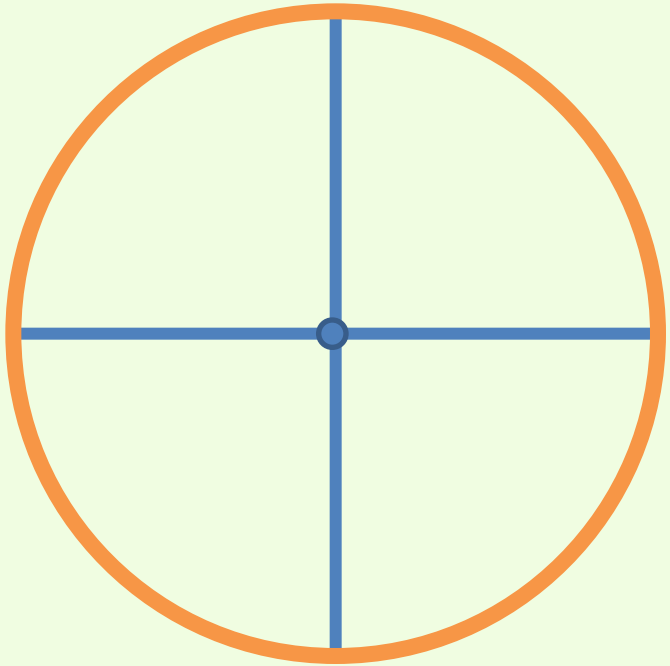

# Закрасьте 2/4 круга.

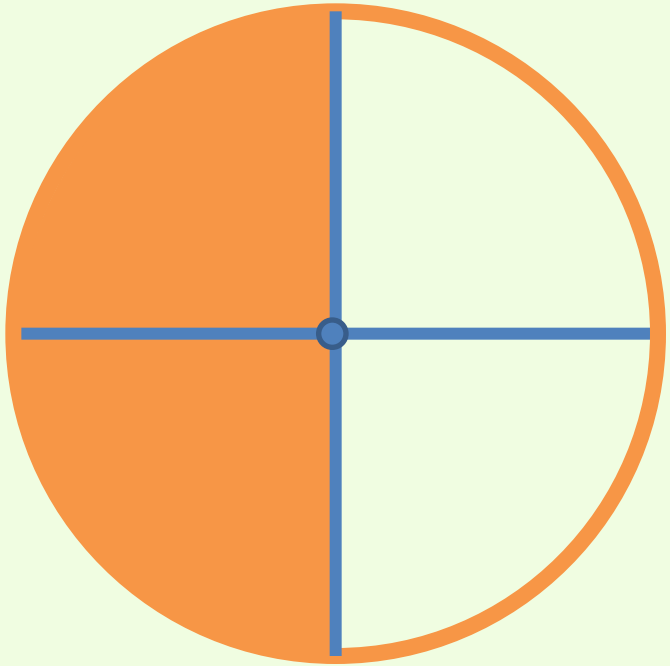

# Разделите окружность на 8 равных частей.

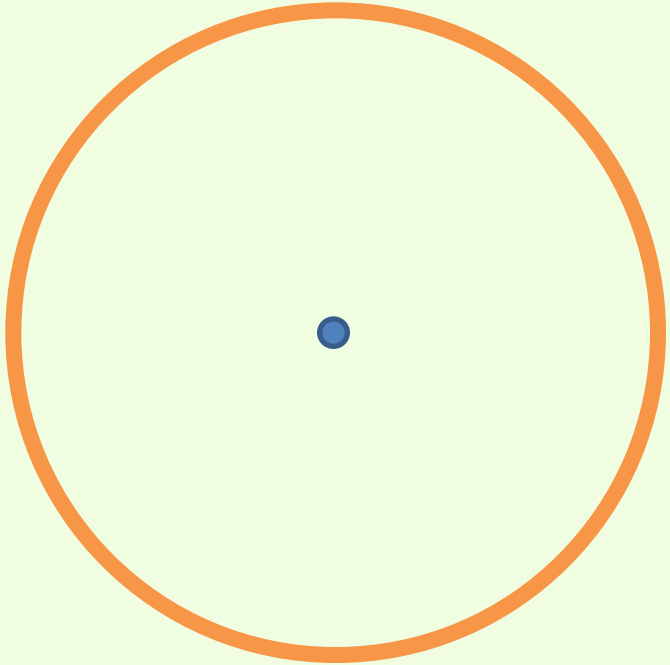

# Закрасьте 5\8 круга.

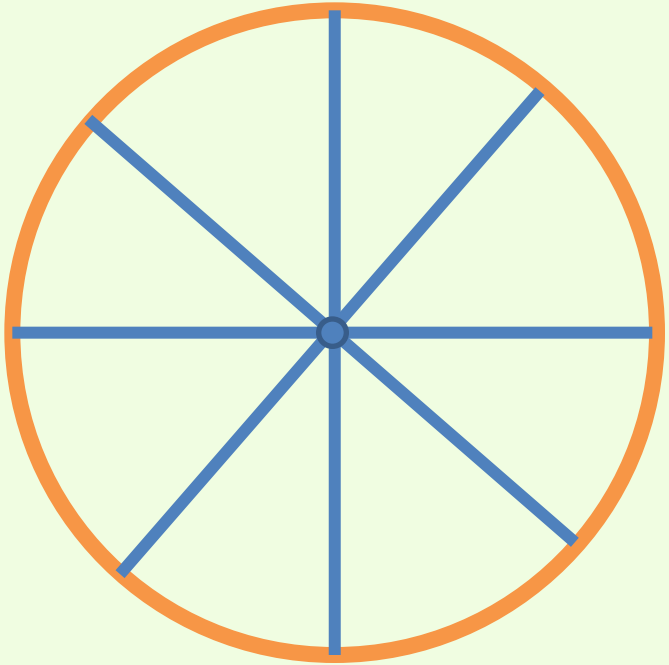

# Закрасьте 5\8 круга.

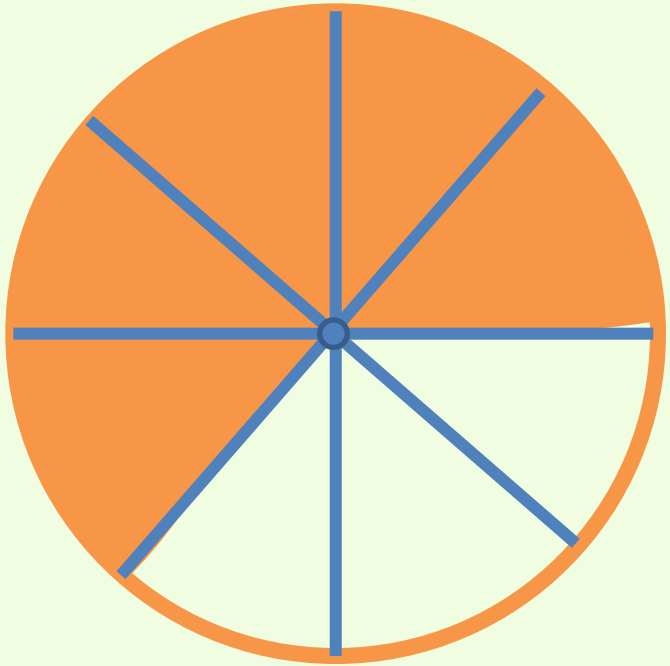

# Запомните!

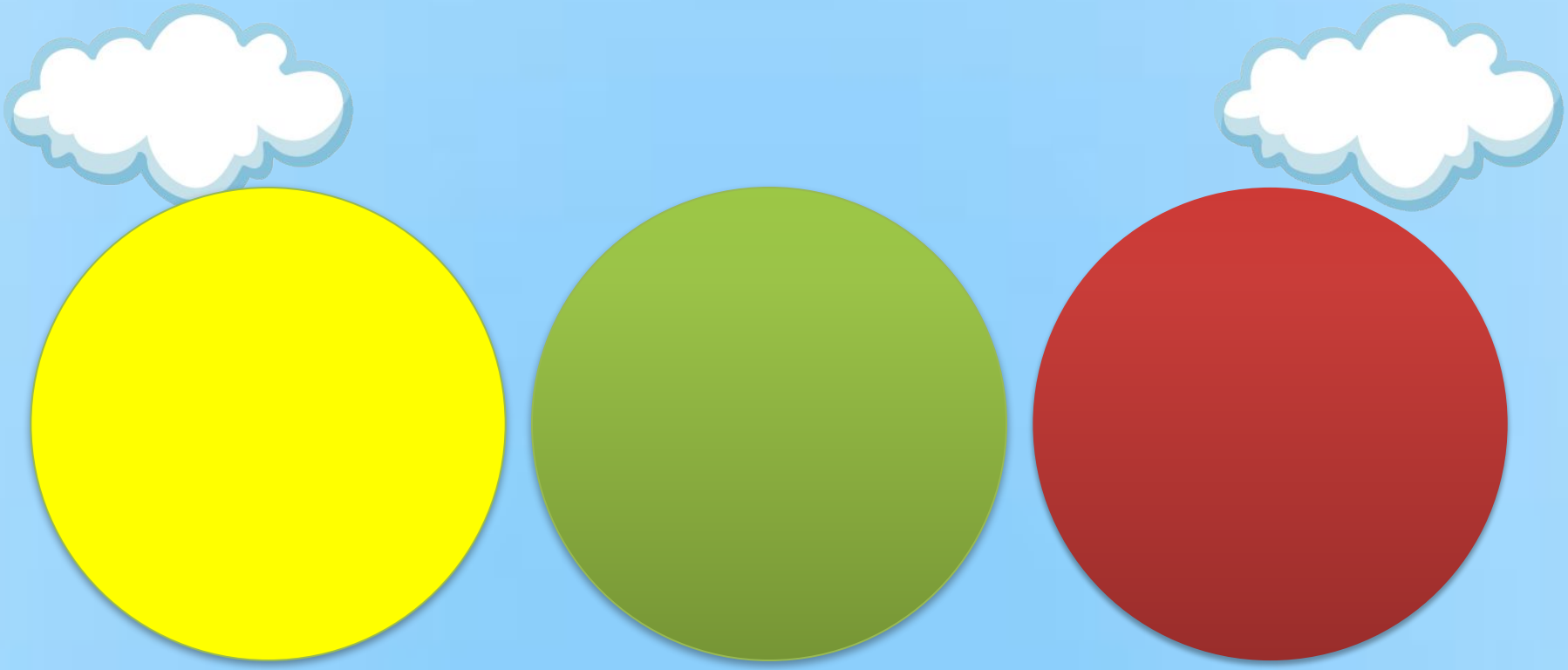

Диаметр — отрезок прямой, соединяющий две точки окружности и проходящий через центр окружности.

Диаметр обозначается латинской буквой D.

Диаметры одной окружности или круга равны.