Математика

Сегодня на уроке:

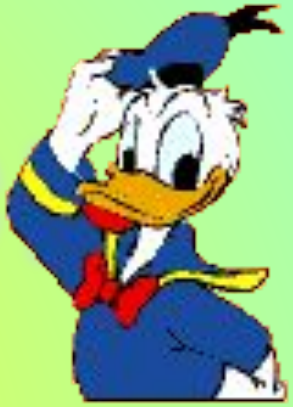

«Сложение и вычитание в пределах 20.

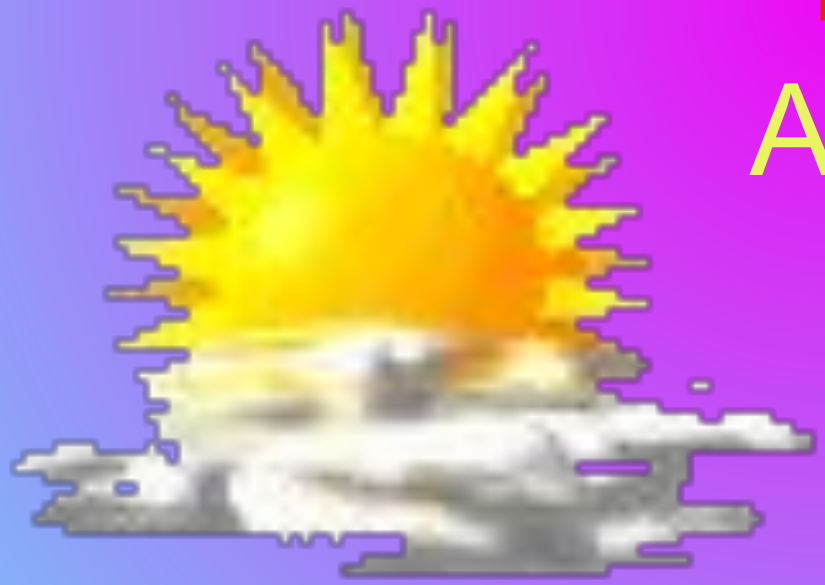

Какой сегодня день недели?

Месяц?

Апрель

Число?

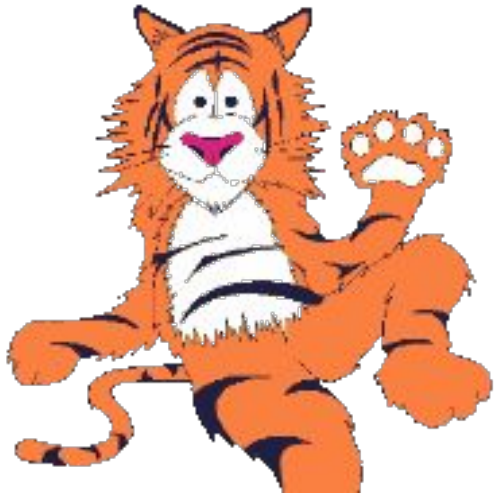

Назовите самое маленькое число, самое большое.

2, 11, 14, 13, 17, 16.

Расположите их в порядке увеличения.

2,11.13,14,16.17

Сравните числа:

16 < 19

Назовите другие пары чисел, чтобы первое было меньше второго.

Какое число называют при счете

перед числом 18??

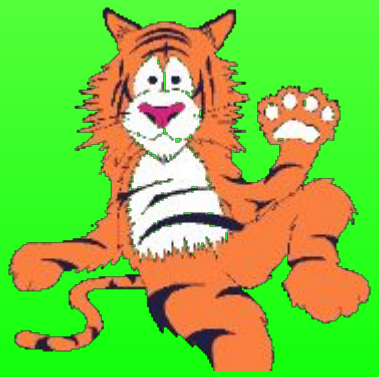

15

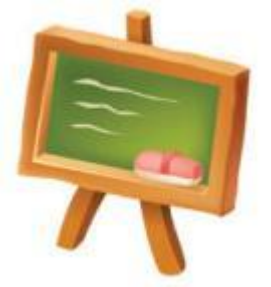

Какие яблоки упали с этого дерева?

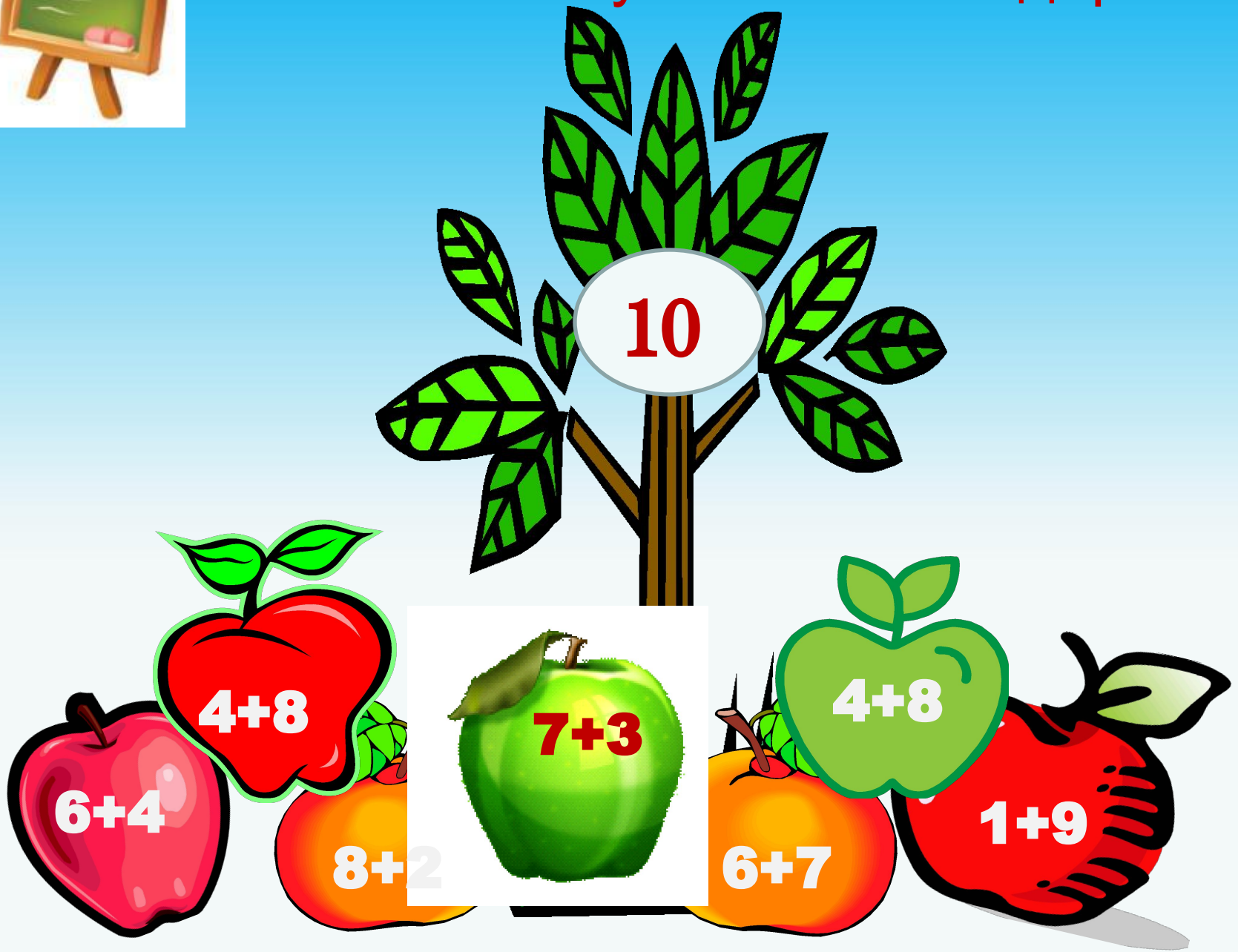

Поставьте в примере пропущенное число:

16

10 6

19

10 9

Не решая примеров, скажите, где ответ больше или меньше? Почему?

$$10 + 9$$

$$18 - 8$$

А теперь задача шутка, только на одну минутку!

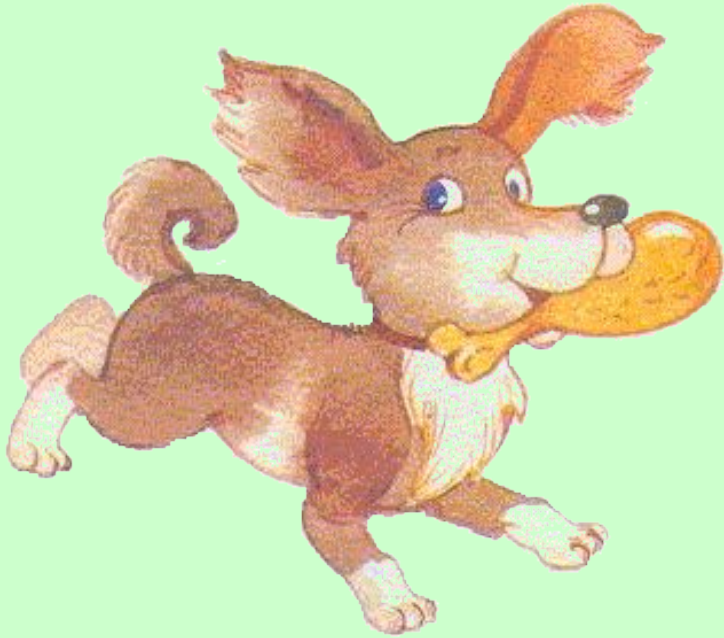

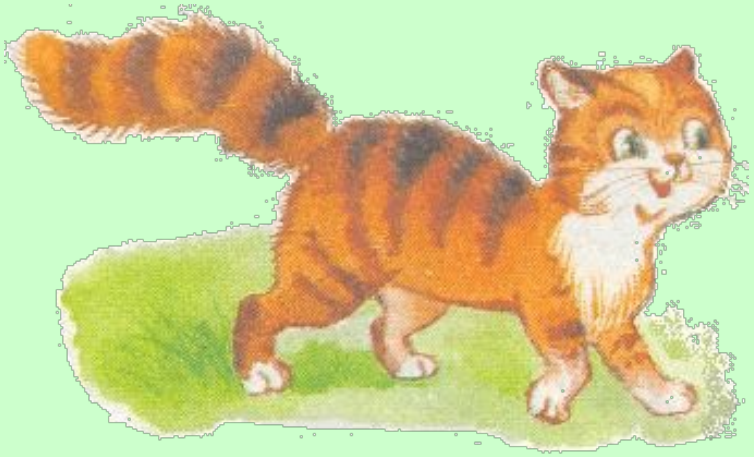

- По траве бежал котенок,
А за ним бежал щенок.
Кто, ребята, сосчитает,
Сколько там бежало ног?

8

А теперь поиграем!

Игра «Цепочка»

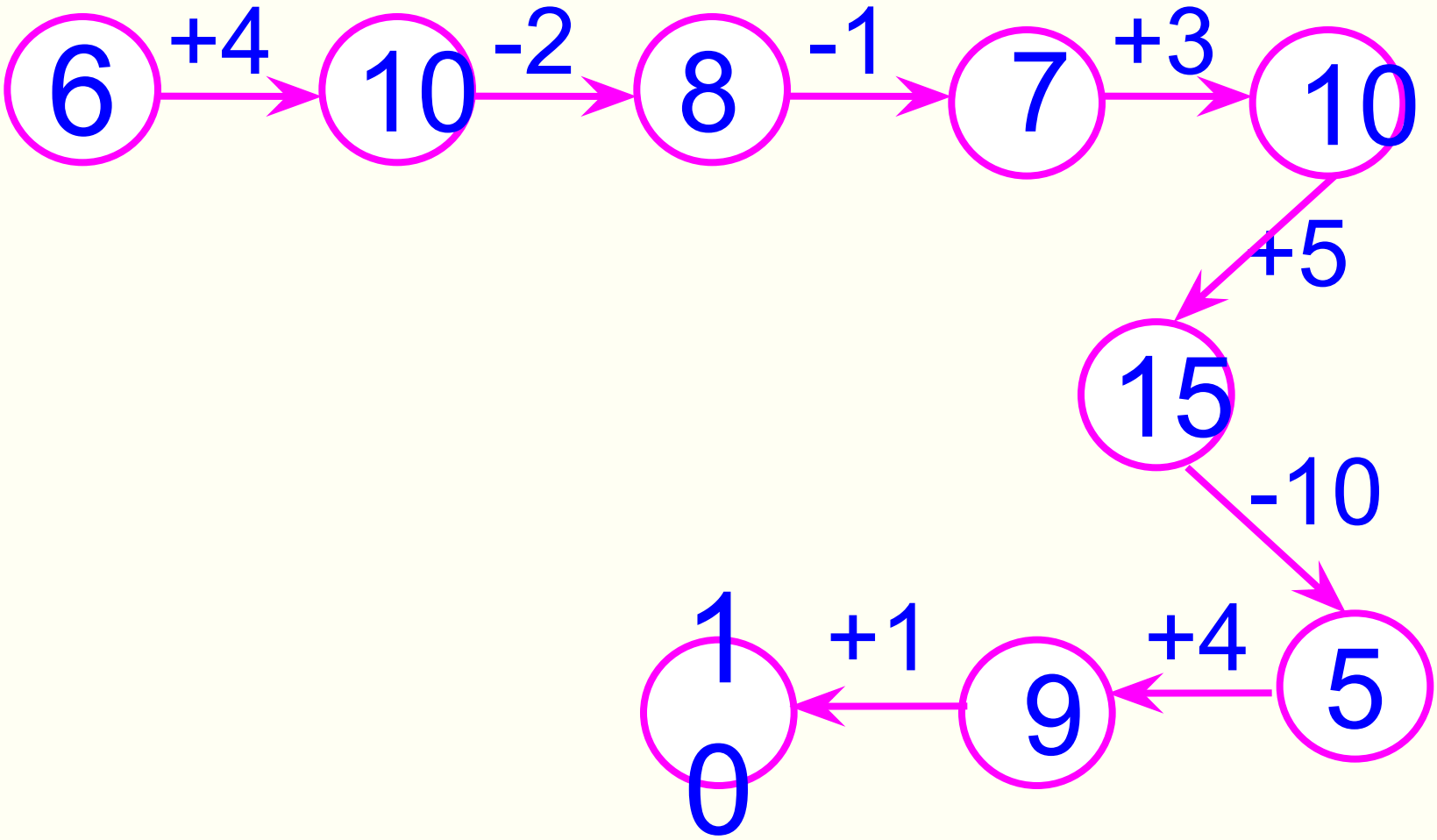

Помогите слоненку. Он добрый и смешной, хочет с вами подружиться.

Игра
«Кто самый внимательный?»

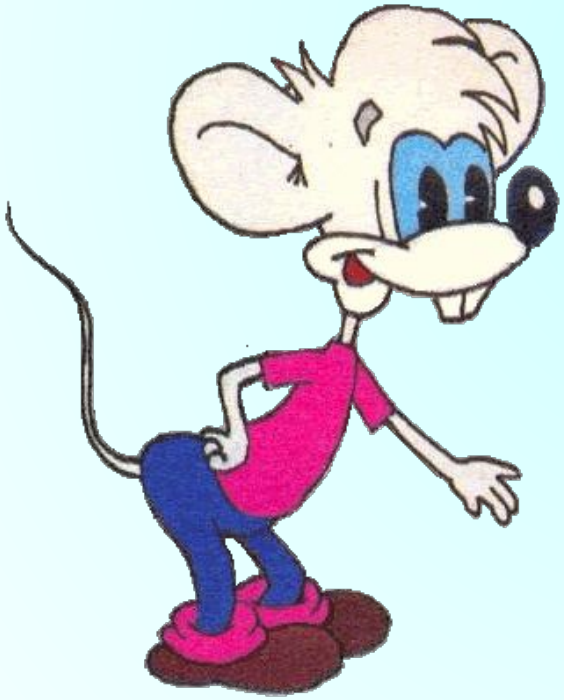

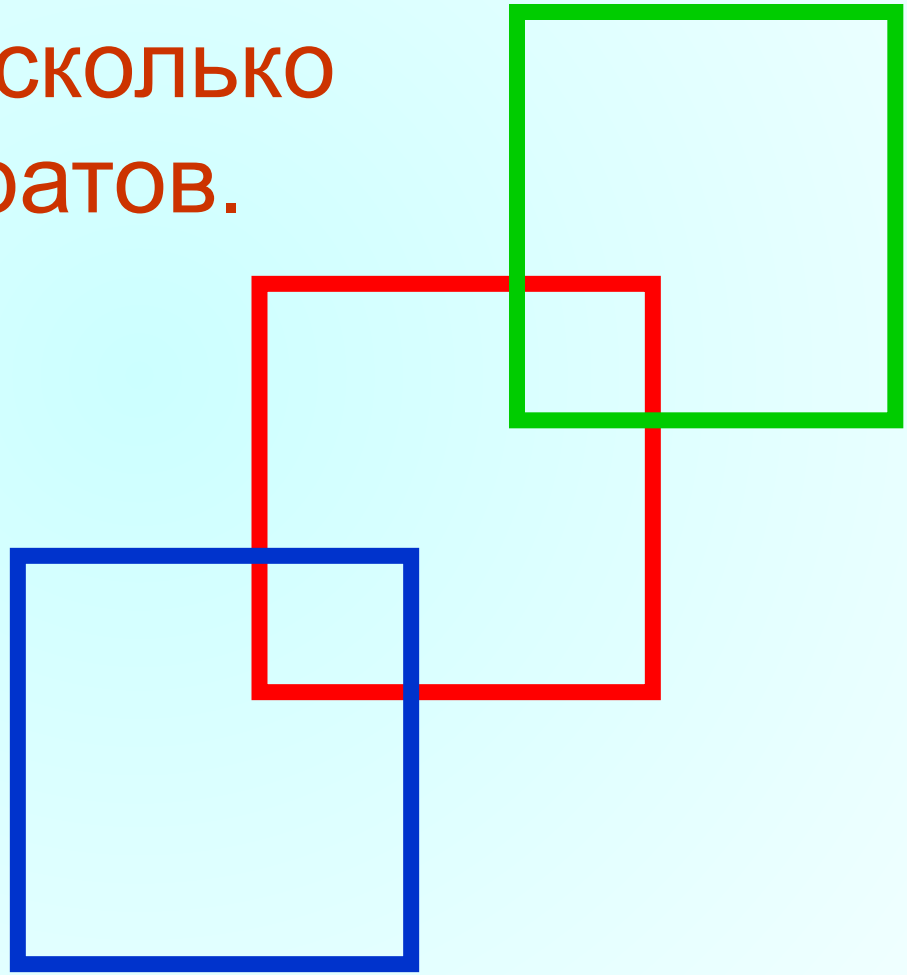

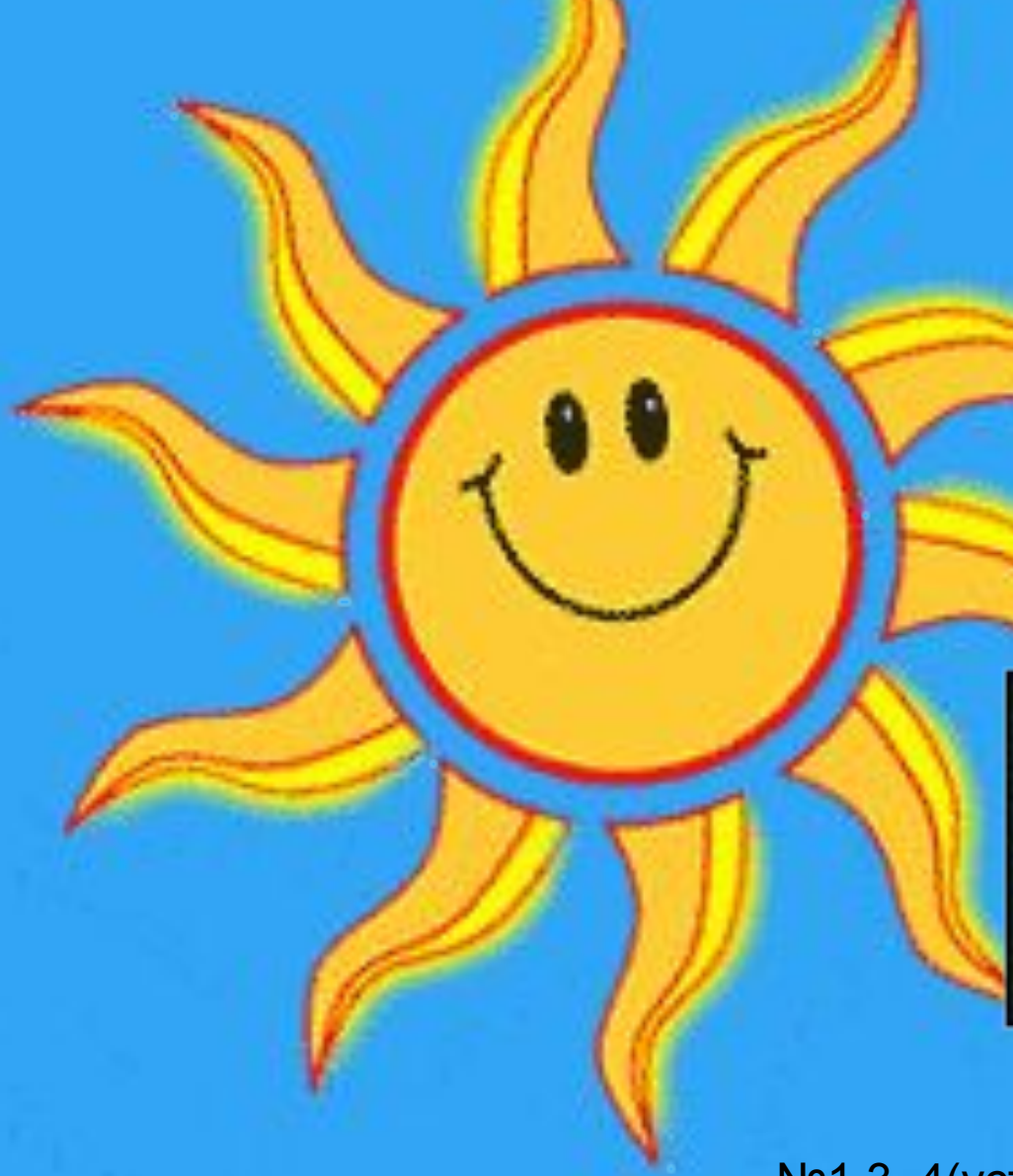

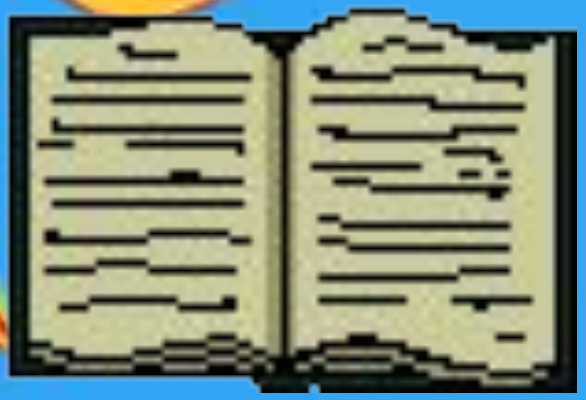

Определить, сколько здесь квадратов.

Выполнить задание по учебнику с.53

№1,3, 4(устно); №2 и под чертой в тетради

Молодцы !

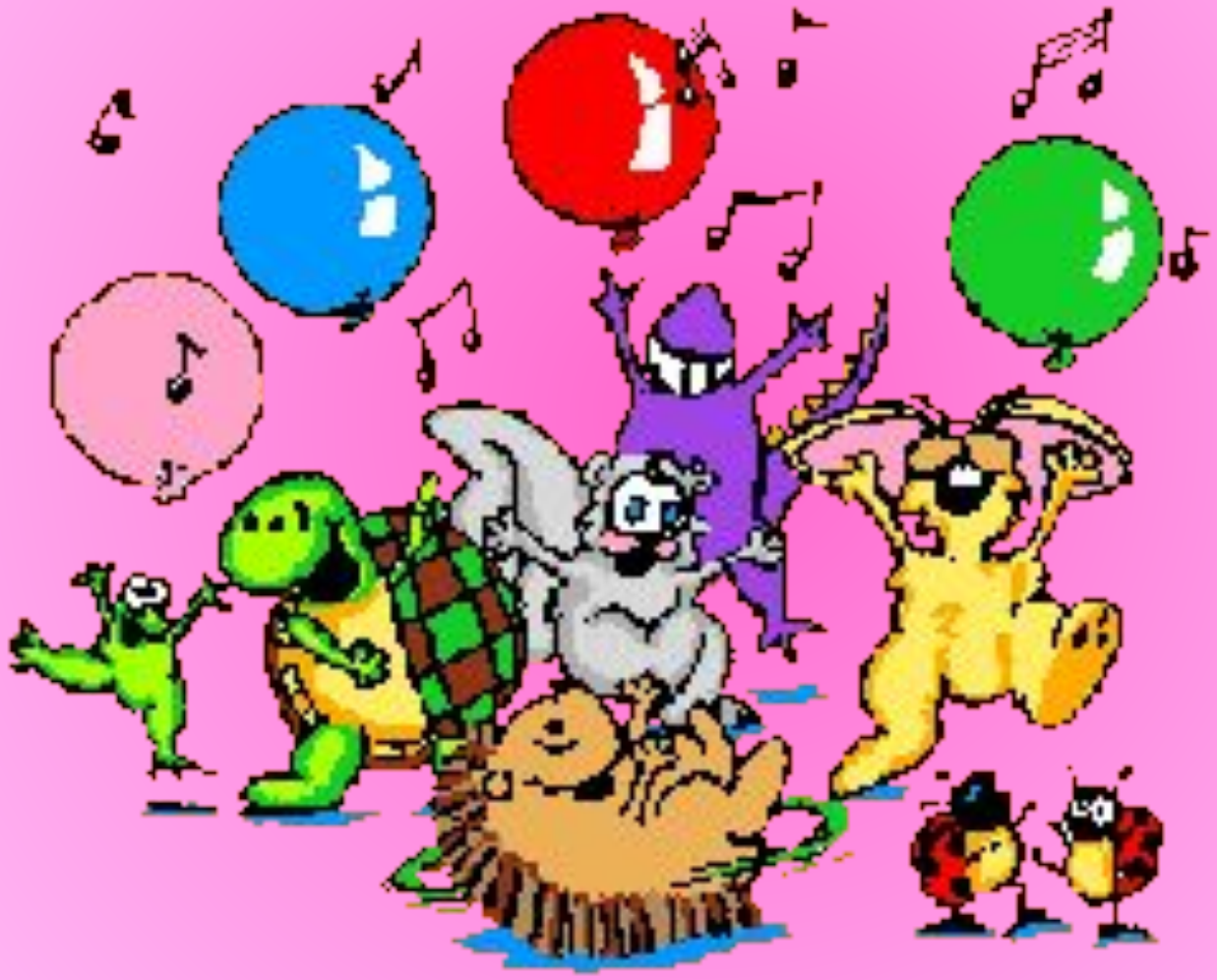