ЗАДАЧИ НА ГОТОВЫХ ЧЕРТЕЖАХ

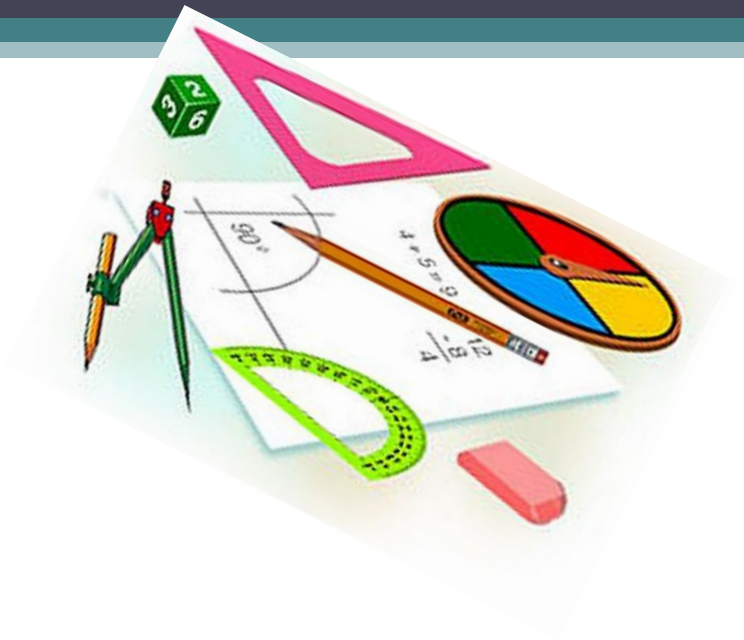

Подготовила: Наседкина О.А.,
учитель математики 1 кв. категории
МКОУ Квитокская СОШ№1
п.Квиток, Тайшетского района,
Иркутской области

Прямоугольник

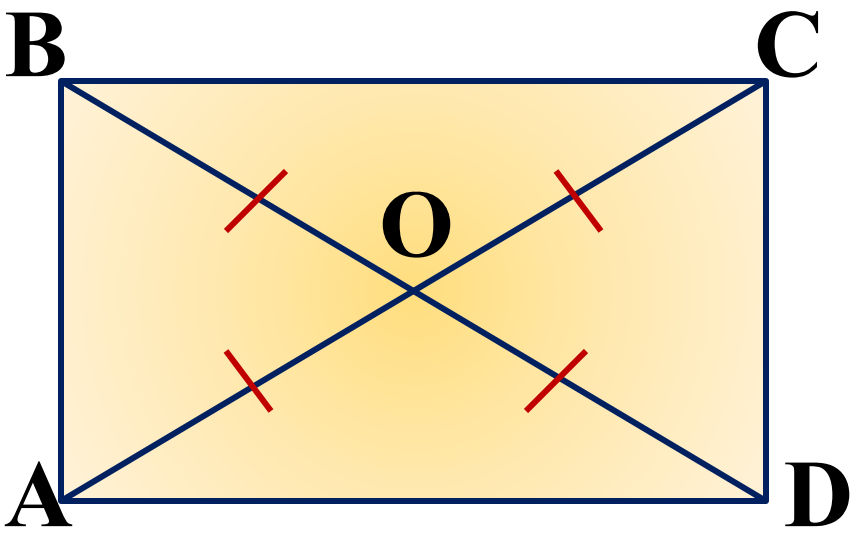

Свойства:

1. Диагонали в точке пересечения делятся пополам
2. Противолежащие стороны равны
3. Все углы прямые
4. Диагонали равны

1 2 3 4 5 6 7 8

9 10 11 12 13 14

Задача 1

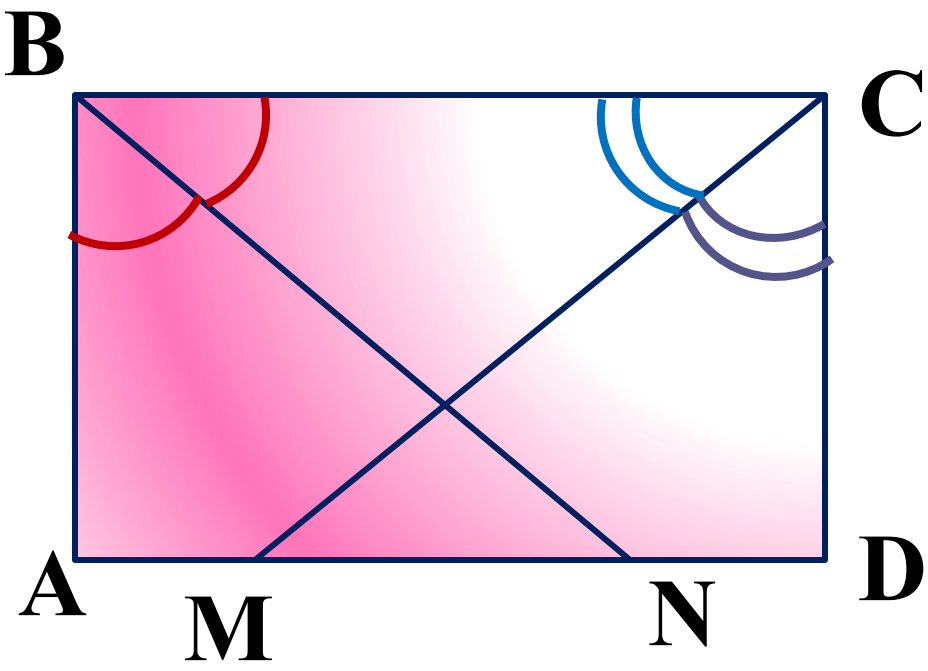

Дано: ABCD - прямоугольник

Доказать: BN = CM.

Задача 2

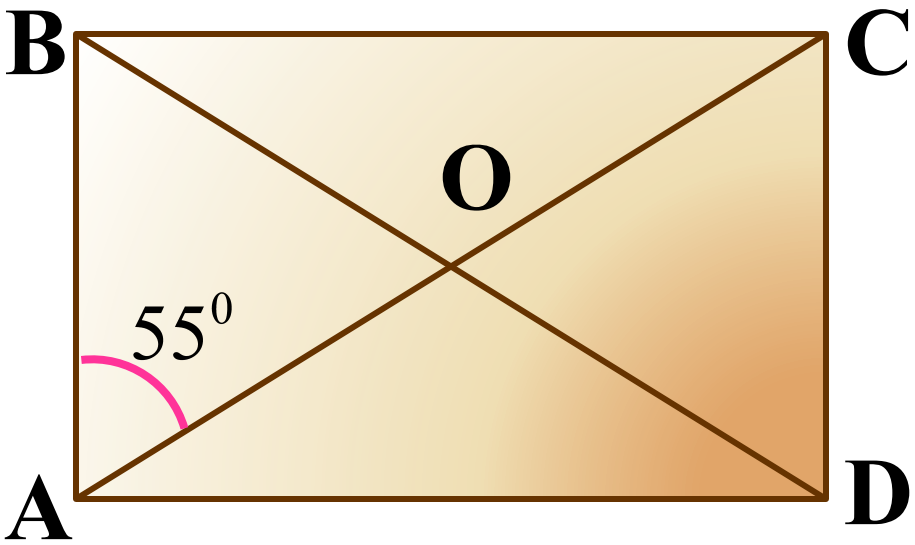

Дано: ABCD - прямоугольник

Найти: $\angle COD; \angle ACB$

Задача 3

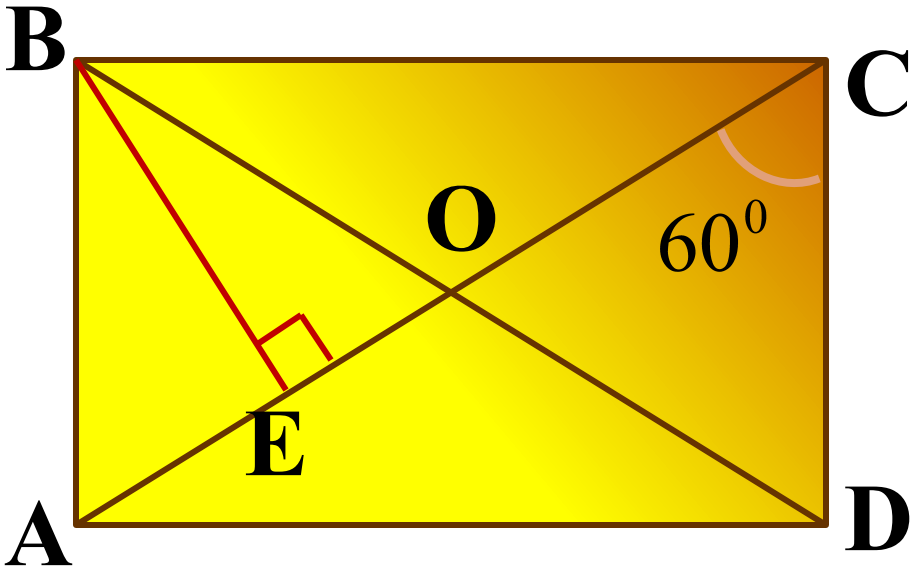

Дано: ABCD - прямоугольник; OE = 4

Найти: AC

Задача 4

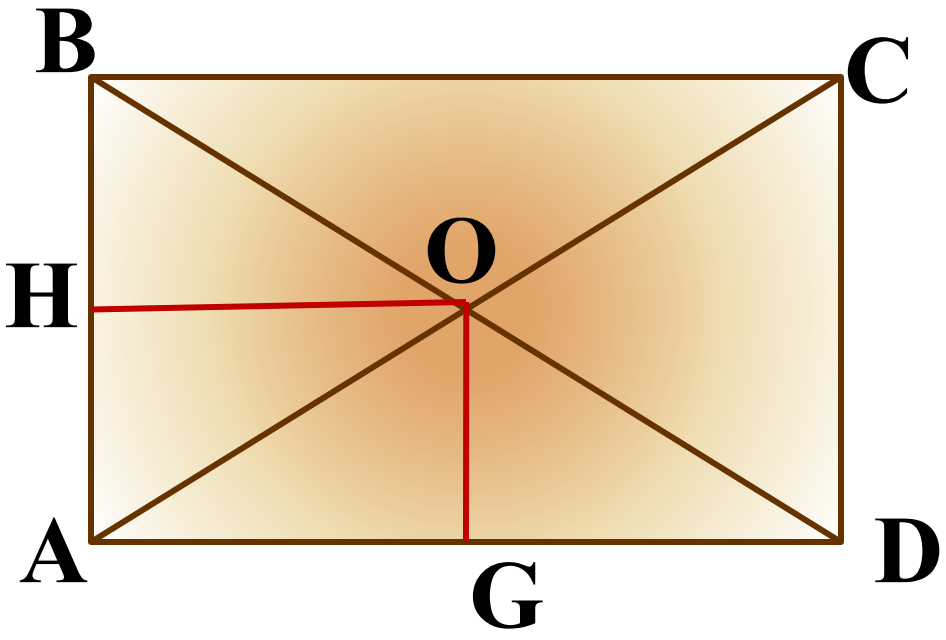

Дано: ABCD - прямоугольник
OH *больше* OG в 2 раза $P_{ABCD} = 28$

Найти: *меньшую сторону прямоугольника*

Задача 5

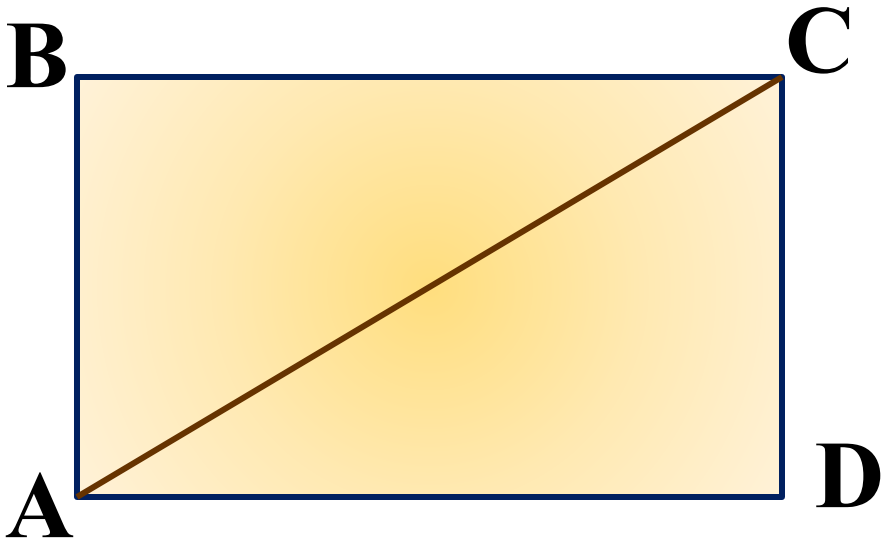

Дано: ABCD - прямоугольник

$P_{ABCD} = 28$ $P_{ABC} = 24$

Найти: ***диагональ прямоугольника***

Задача 6

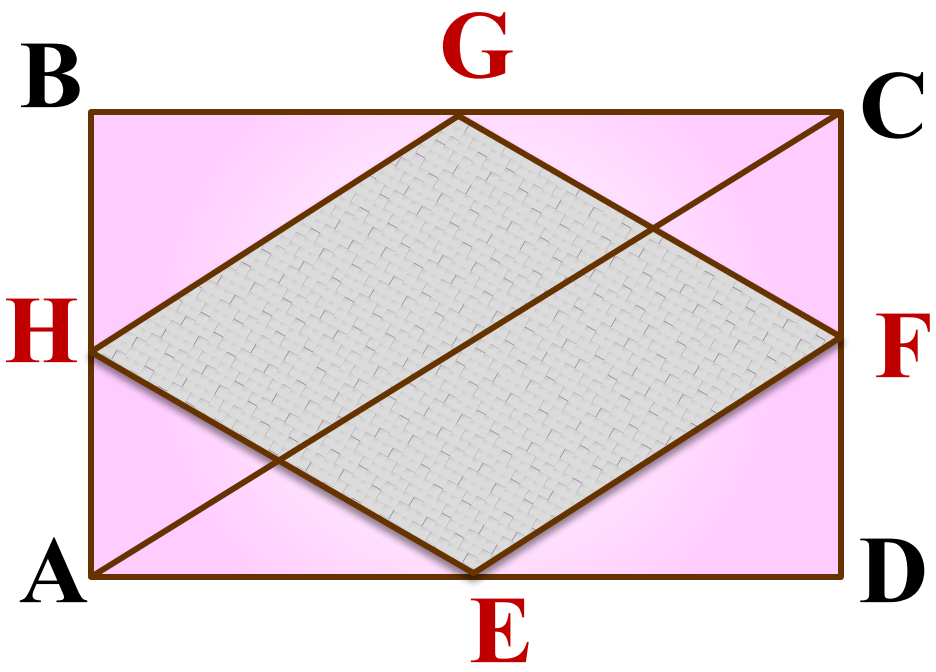

Дано: ABCD - прямоугольник;
H, G, F, E – середины его сторон, AC = 5

Найти: *периметр HGFE*

Задача 7

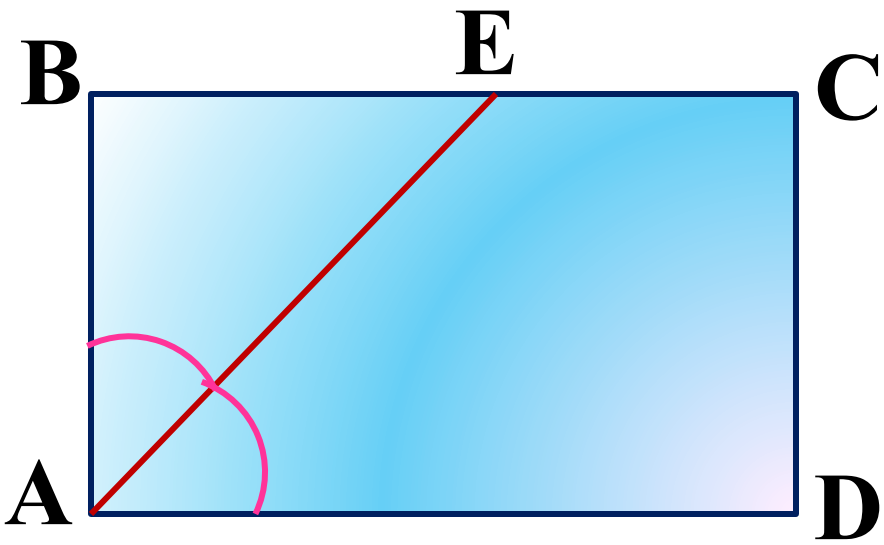

Дано: ABCD - прямоугольник;
AB = 6 ; EC = 2

Найти: *периметр ABCD*

Задача 8

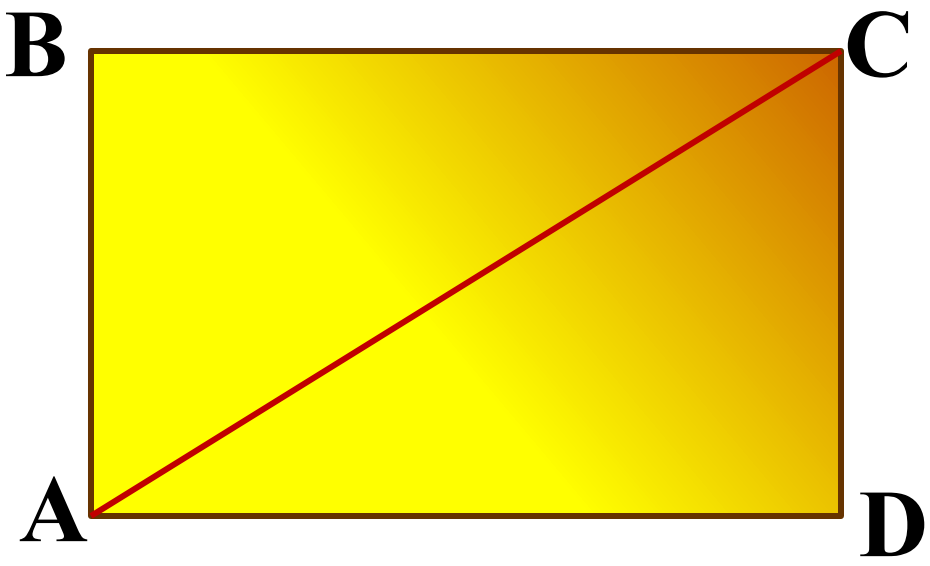

Дано: ABCD - прямоугольник; диагональ вдвое больше одной из его сторон.

Найти: <u>больший</u> из углов, которые образует диагональ со сторонами прямоугольника.

Задача 9

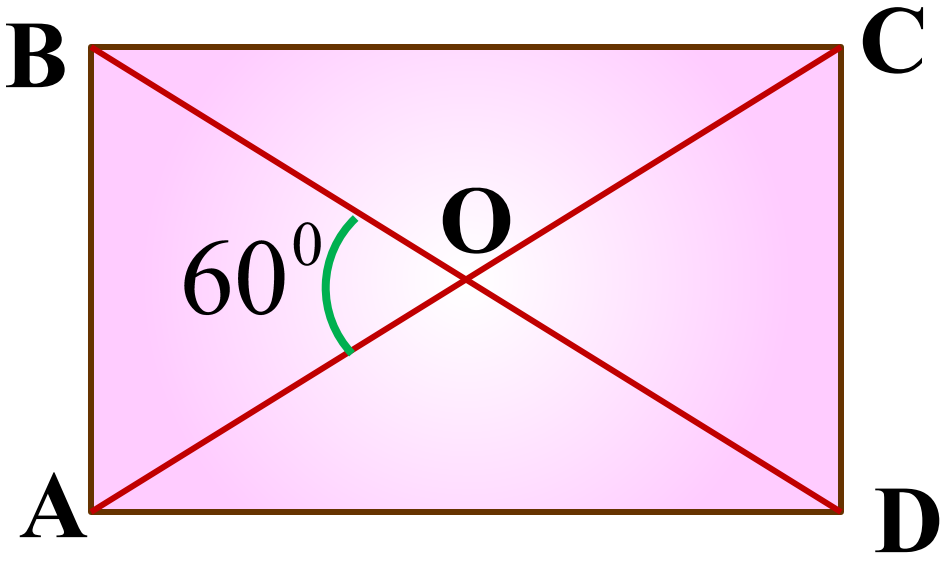

Дано: ABCD - прямоугольник; AB = 6

***Найти*: диагонали прямоугольника.**

Задача 10

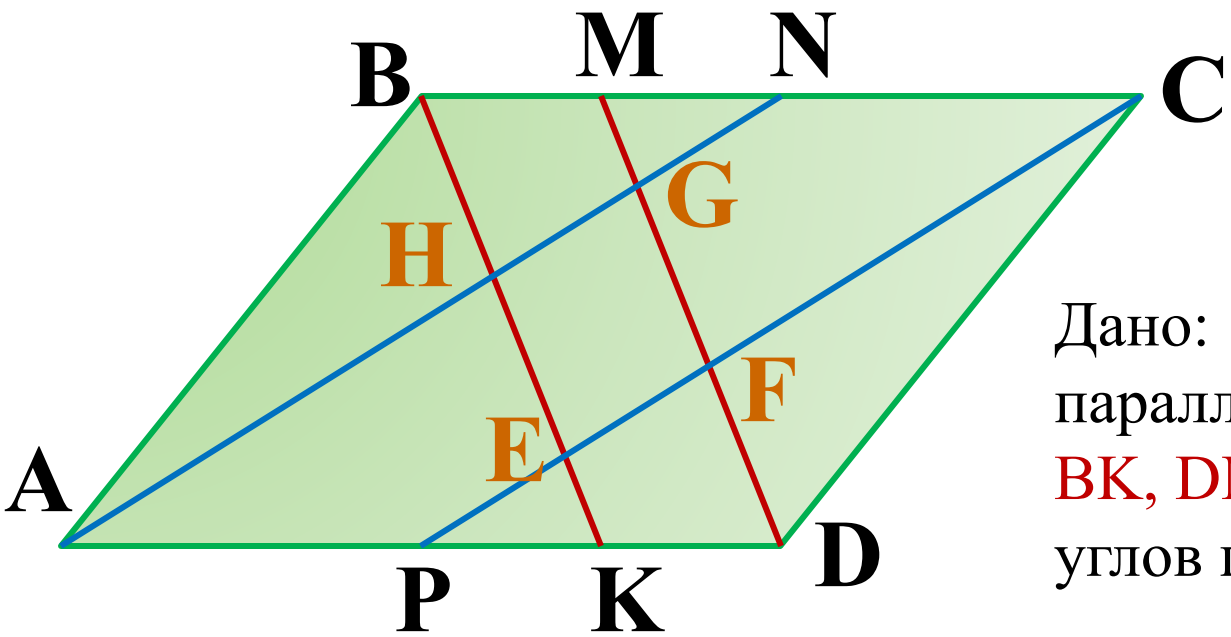

Дано: ABCD - параллелограмм; AN, CP, BK, DM – биссектрисы углов параллелограмма

Доказать: HGFE прямоугольник

Задача 11

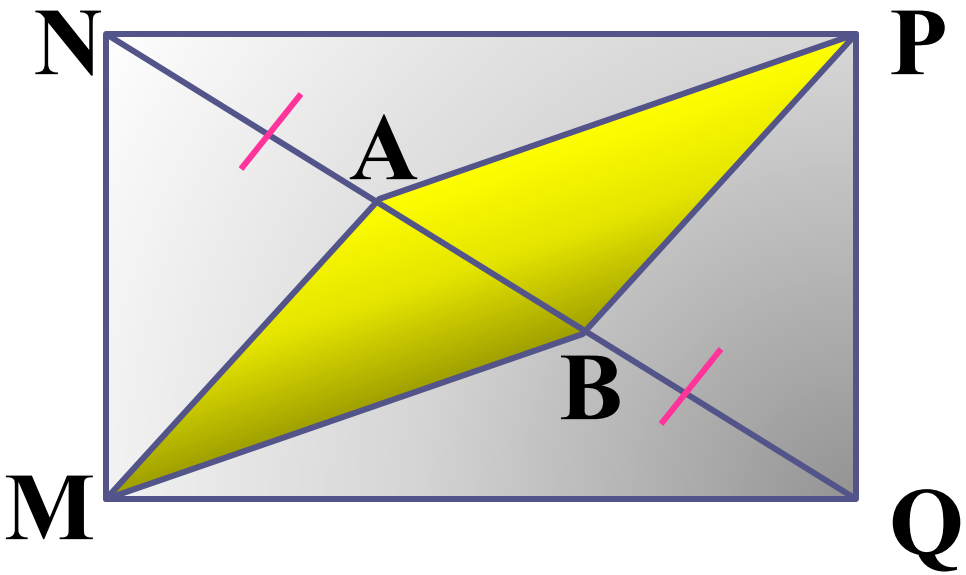

Дано: ABCD - прямоугольник; AN = BQ

Доказать: APBM параллелограмм

Задача 12

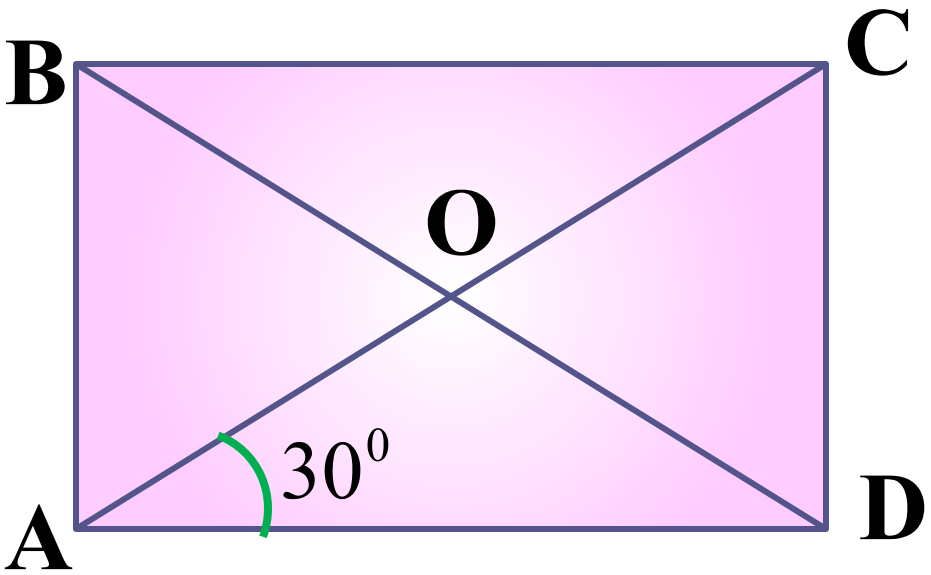

Дано: ABCD - прямоугольник;
AC = 15

***Найти*:** P_{Δ} **AOB.**

Задача 13

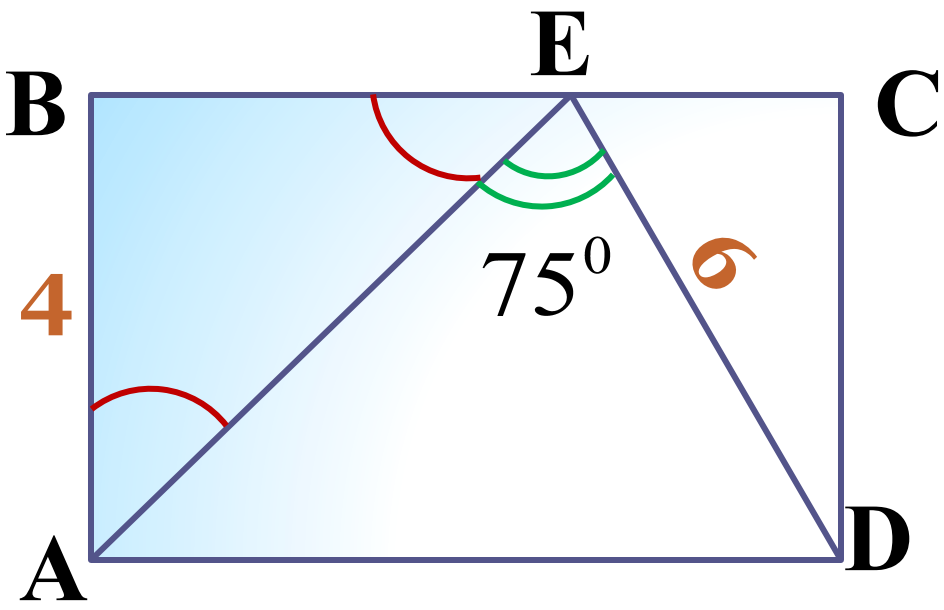

Дано: ABCD - прямоугольник.

***Найти*: AD.**

Задача 14

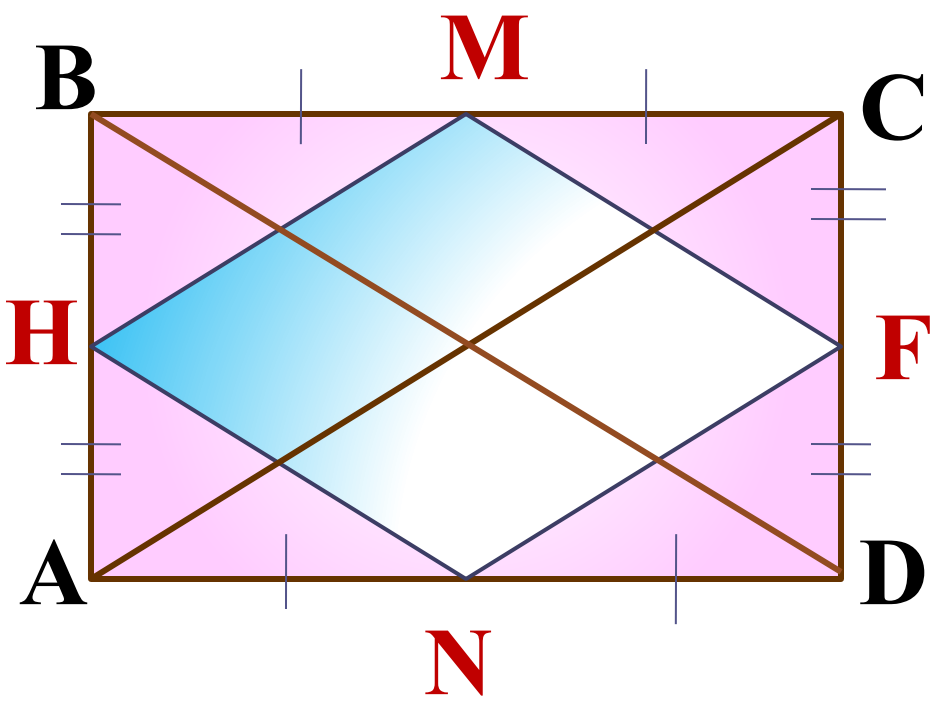

Дано: ABCD - прямоугольник.

Доказать: HNFM ромб

Список литературы

1.Саврасова С.М.,Ястребинецкий Г.А.
Упражнения по планиметрии на готовых чертежах.-
М.: просвещение, 1987.-112 с.: ил.

2. Зив Б.Г. и др.
Задачи по геометрии: Пособие для учащихся 7-11 кл.
Общеобразоват. учреждений. -М.: Просвещение, 2000.-271 с.: ил.

3. Рабинович Е.М.
Сборник задач на готовых чертежах.-К.:1996.-56с.

4. Гаврилова Н.Ф.
Поурочные разработки по геометрии: 8 класс.-2-е изд.,
перераб. и доп.-М.: ВАКО,2008.-368 с.