Тема урока: Измерение углов. Транспортир.

- **Цели:**
- *Образовательные*:
  - познакомить учащихся с единицей измерения углов, с прибором для измерения углов, правилом измерения углов при помощи транспортира
  - формировать начальные умения измерения градусной меры углов при помощи транспортира.
- *Развивающие*:
  - развивать внимание, мышление учащихся;
  - развивать самостоятельность учащихся, используя проблемные ситуации, творческие задания;
  - развивать познавательный интерес к предмету, мотивацию к изучению математики.
- *Воспитательные*:
  - воспитывать чувство взаимоуважения, сотрудничества, взаимопомощи;
  - воспитывать у учащихся навыки учебного труда.

Притча о работниках, которые везли тачки с камнями

Работников было трое. К ним подошёл человек и задал каждому и них один и тот же вопрос: «Чем ты занимаешься?»

Ответ первого был таков: «Везу эту проклятую тачку».
По иному ответил второй: «Зарабатываю себе на хлеб».
Третий воодушевлённо провозгласил: «Строю прекрасный храм!»

Все они выполняли одну и ту же работу, но думали о ней, и выполняли её по-разному.

- Как вы понимаете услышанную притчу?

Поэтому, хочется, чтобы вы понимали, что каждый из вас строит свой храм, и чтобы каждую минуту узнавая что-то новое осознал полезность своего учебного труда.

1).Угол – это фигура, …

2) Углы измеряются в…

3). Развернутый угол это угол образованный….

4). Прямой угол…

5) Острый угол…

6) Тупой угол…

7)Угол обозначается….

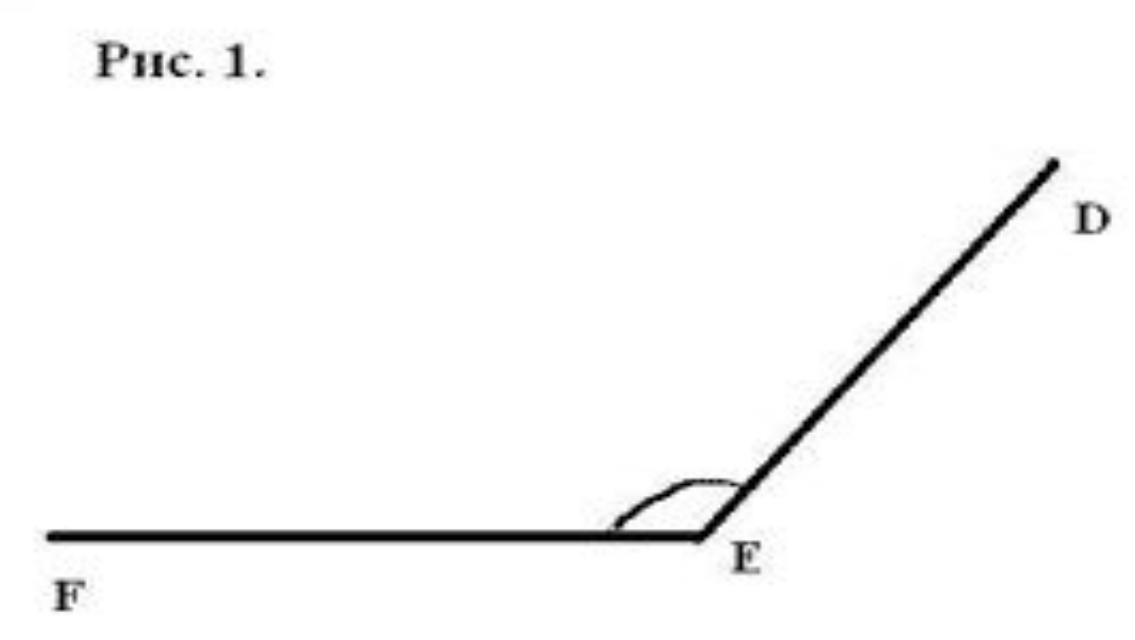

Какой угол изображен на рисунке:

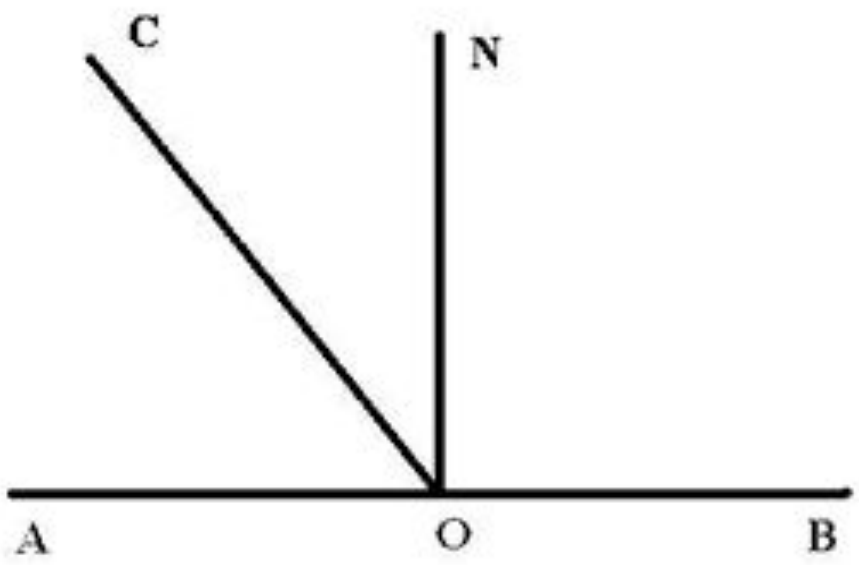

Рис. 2.

- Сколько углов изображено на рисунке, назовите их.

Историческая справка

Транспортир – это прибор, который позволяет легко и быстро измерить любой угол. Измеряют углы в градусах. Когда же появился транспортир? Оказывается, эта угловая мера возникла много тысяч лет тому назад. Предполагают, что это было связано с созданием первого календаря. Древние математики нарисовали круг и разделили его на столько частей, сколько дней в году. Но они думали, что в году не 365 или 366 дней, а 360.

Поэтому круг, обозначающий год, они разделили на 360 равных частей.

Такое изображение было очень полезным, на нем можно было отмечать каждый прошедший день, и видеть, сколько дней осталось до конца года. Каждой части дали название– градус.

Градусная мера сохранилась и до наших дней.

Виды транспортиров.

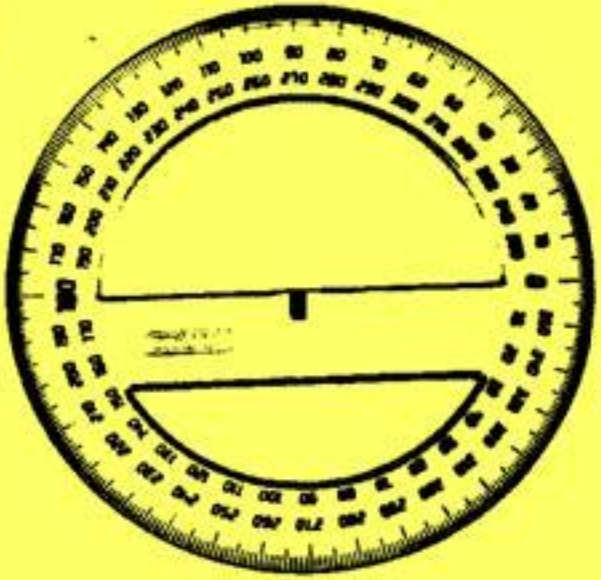

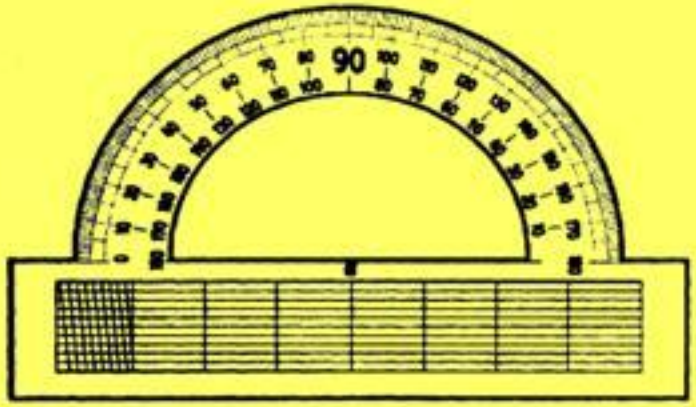

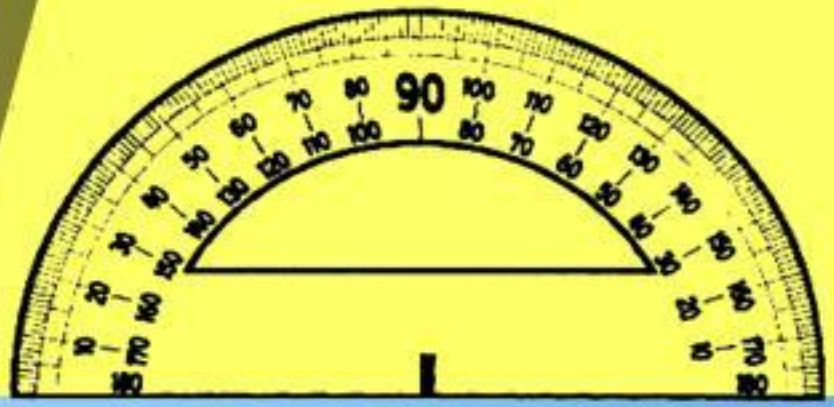

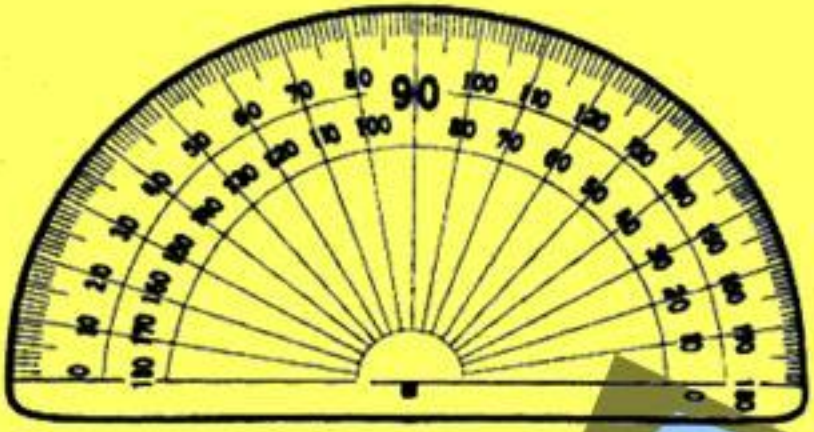

АЛГОРИТМ ИЗМЕРЕНИЯ УГЛОВ.

1.

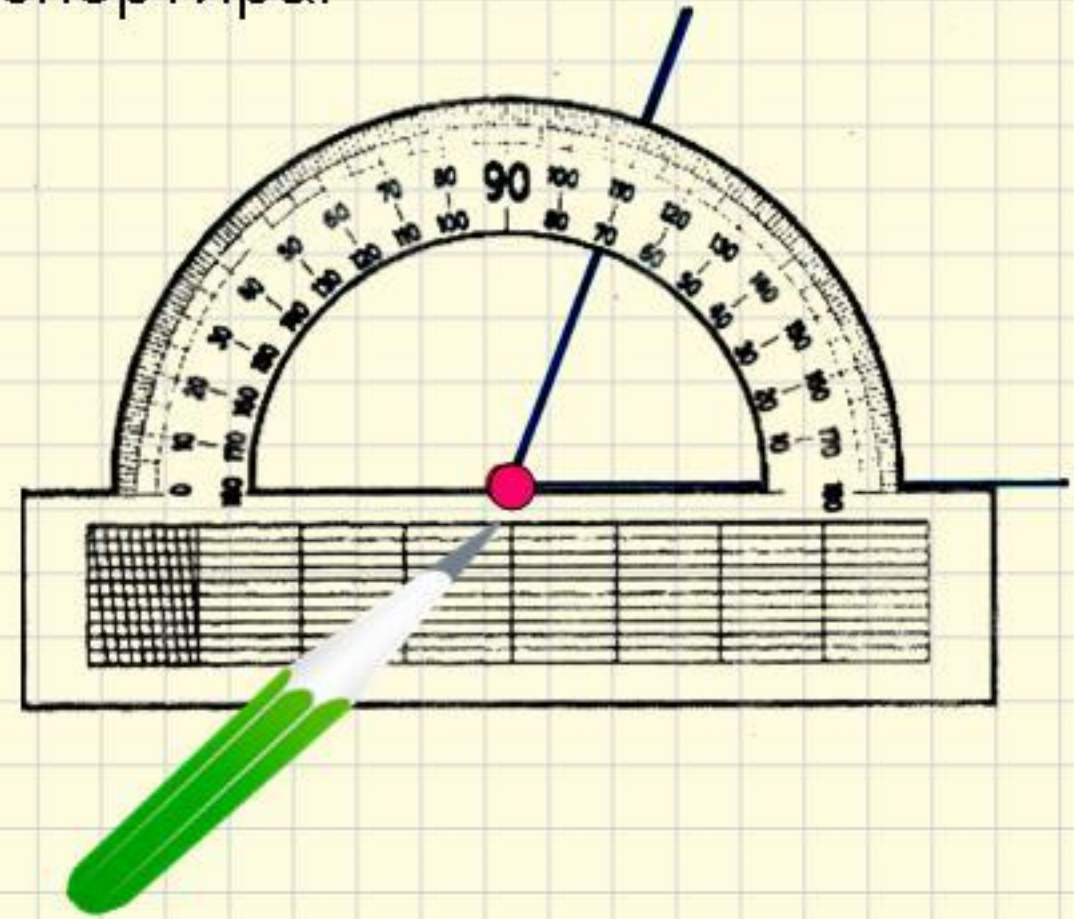

Совместить вершину угла с центром транспортира.

2.

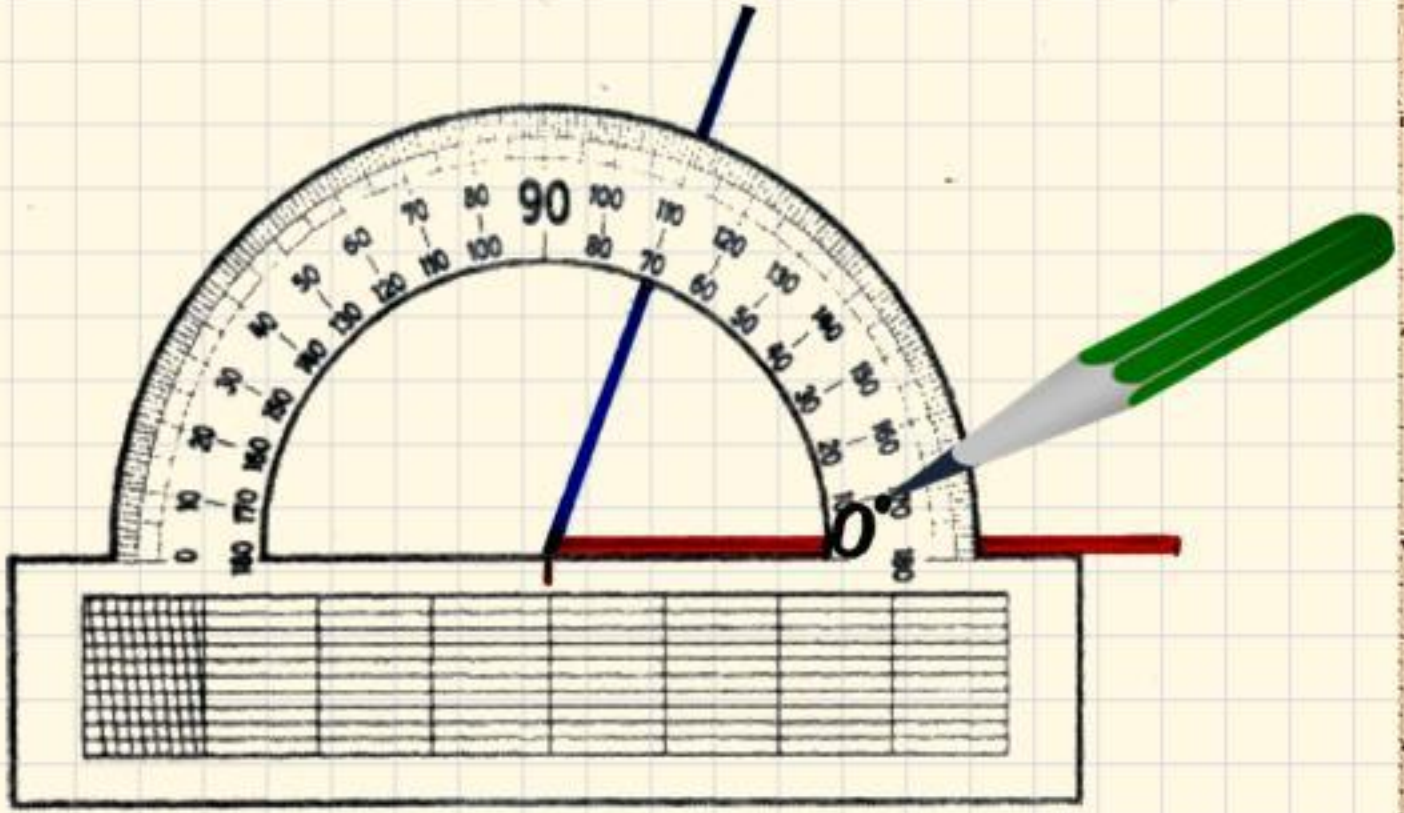

Расположить транспортир так, чтобы одна из сторон угла проходила через начало отсчета на шкале транспортира (т. е **совместить** с 0°).

3.

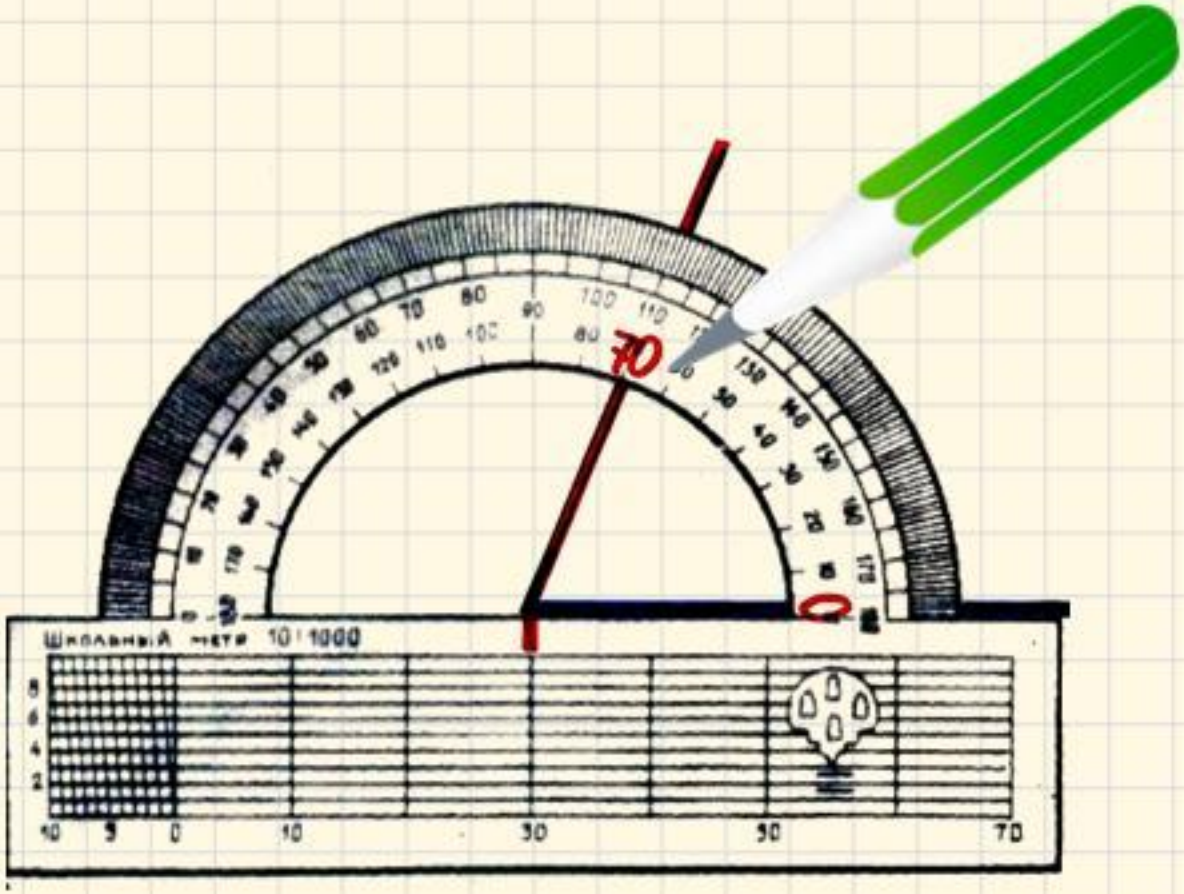

Найти штрих на шкале, через который проходит вторая сторона.

4.

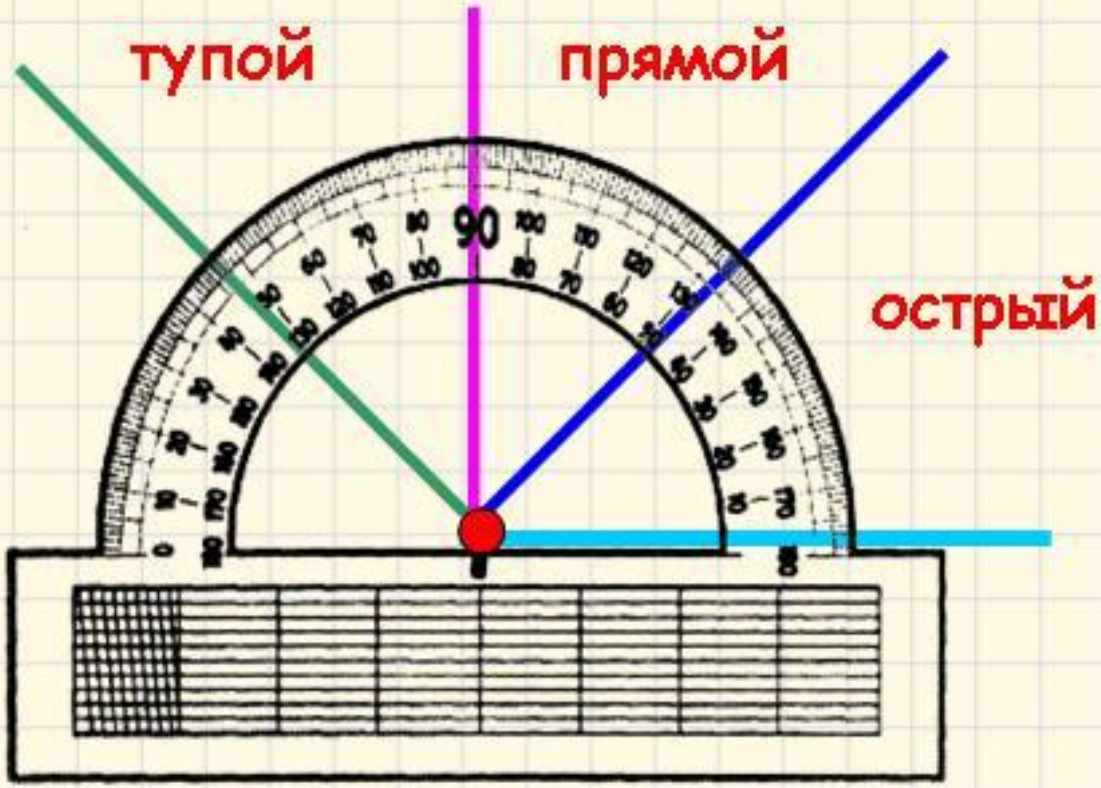

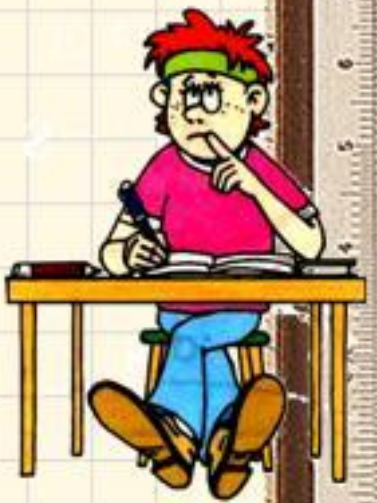

Проверить, соответствует ли полученная мера угла его виду

Подведем итоги:

Алгоритм измерения углов

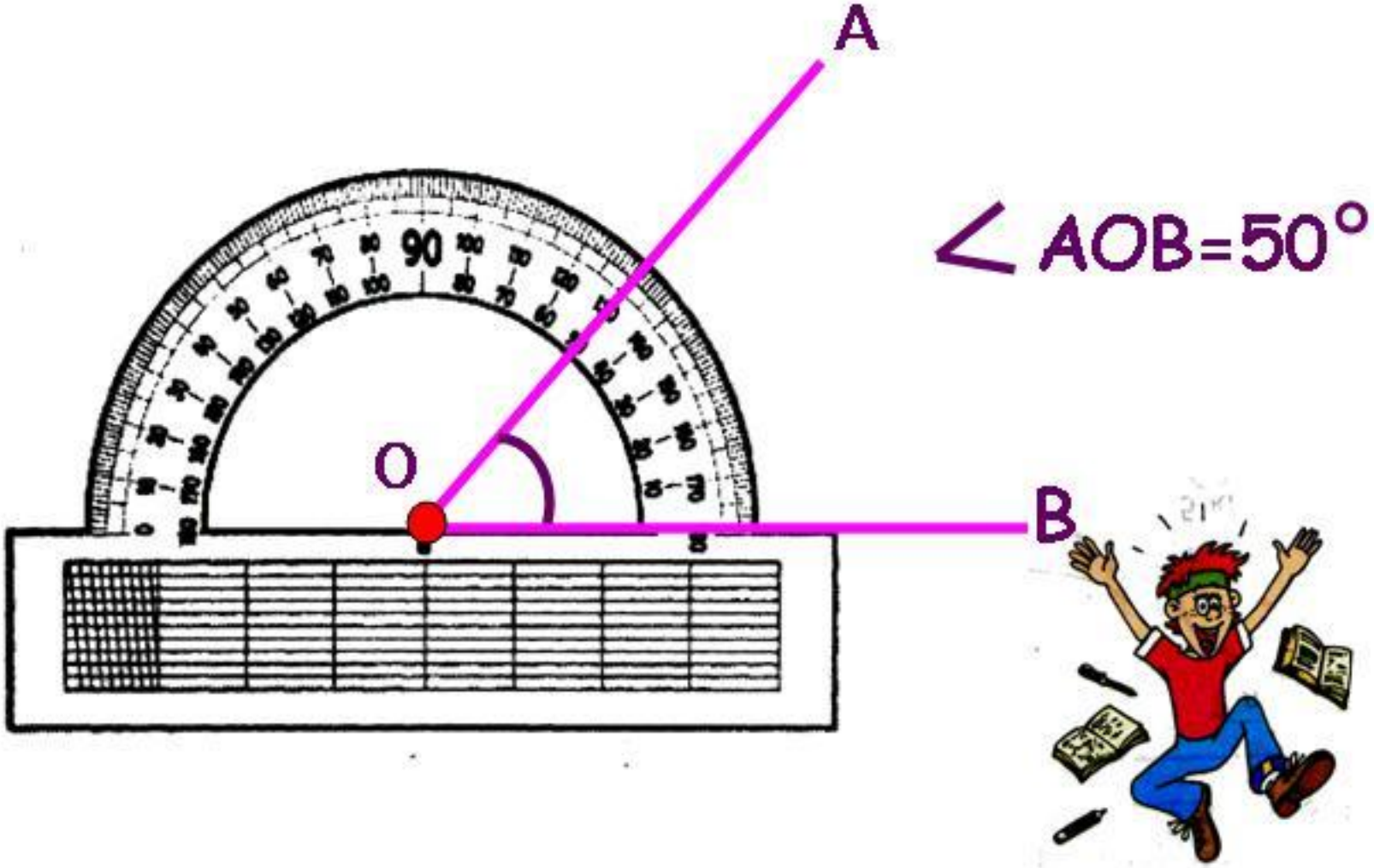

Алгоритм построения угла.

1).Начертить луч.

2).Совместить центр транспортира с началом луча так, чтобы луч проходил через начало отсчета на шкале транспортира.

3).Учитывая вид угла, найти на нужном ряду необходимое значение угла и поставить на бумаге точку.

4).Соединить начало луча с отмеченной точкой.

5).Проверить вид угла, который нужно построить.

Искомый угол построен.

Найдите ошибки при измерении углов

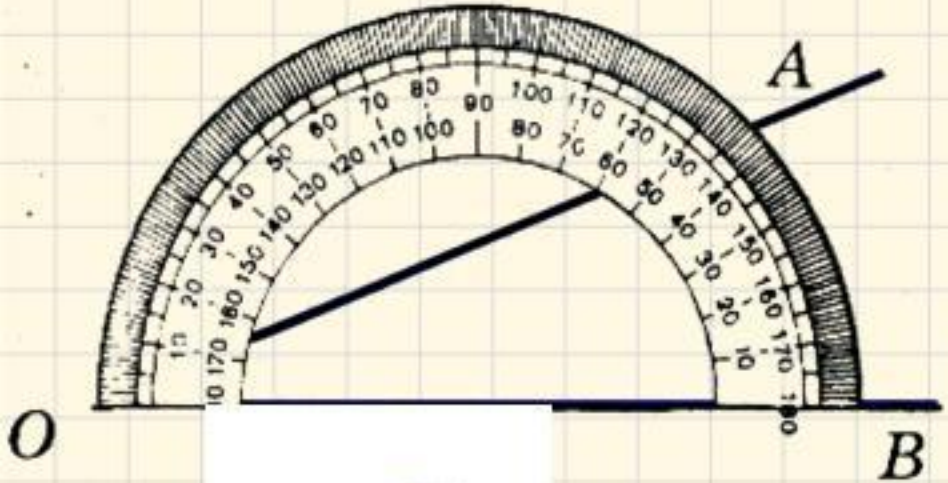

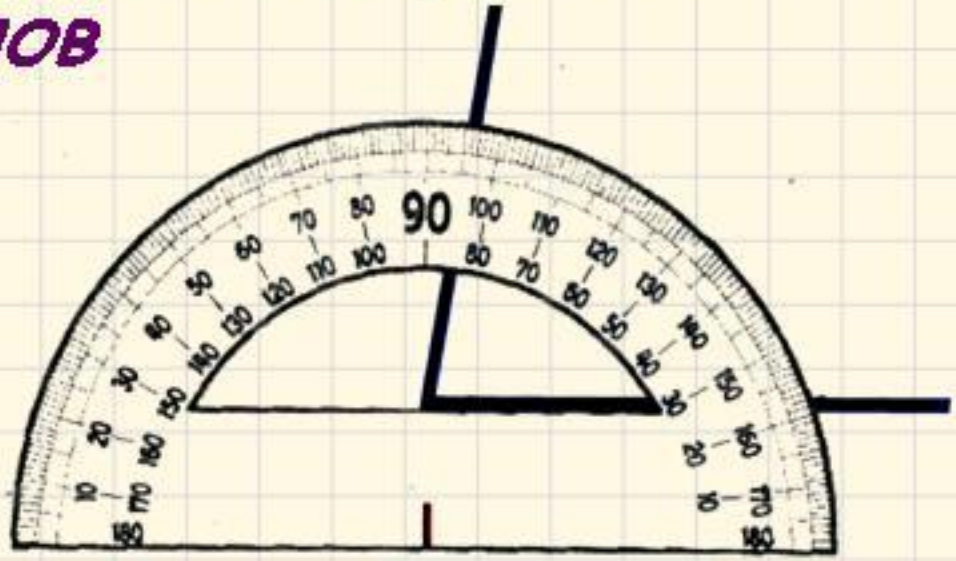

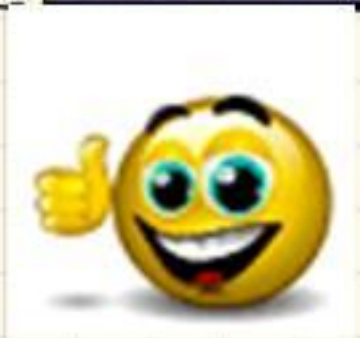

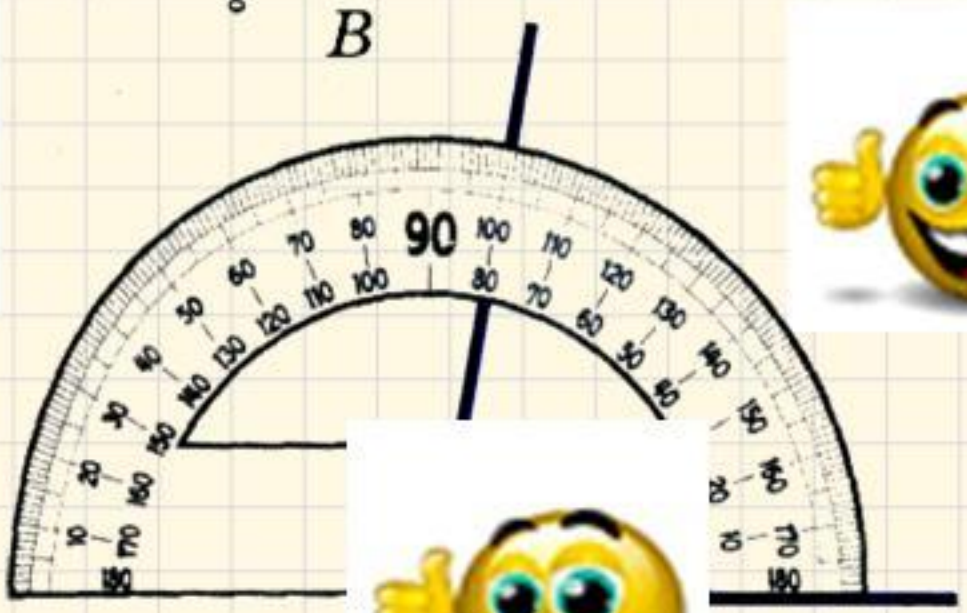

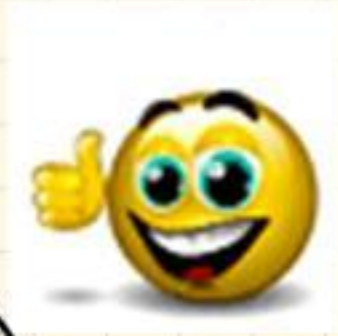

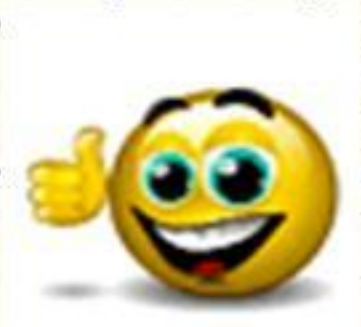

По какому рисунку можно определить величину угла с помощью транспортира, а по какому – нет? Почему?

Рис.5.

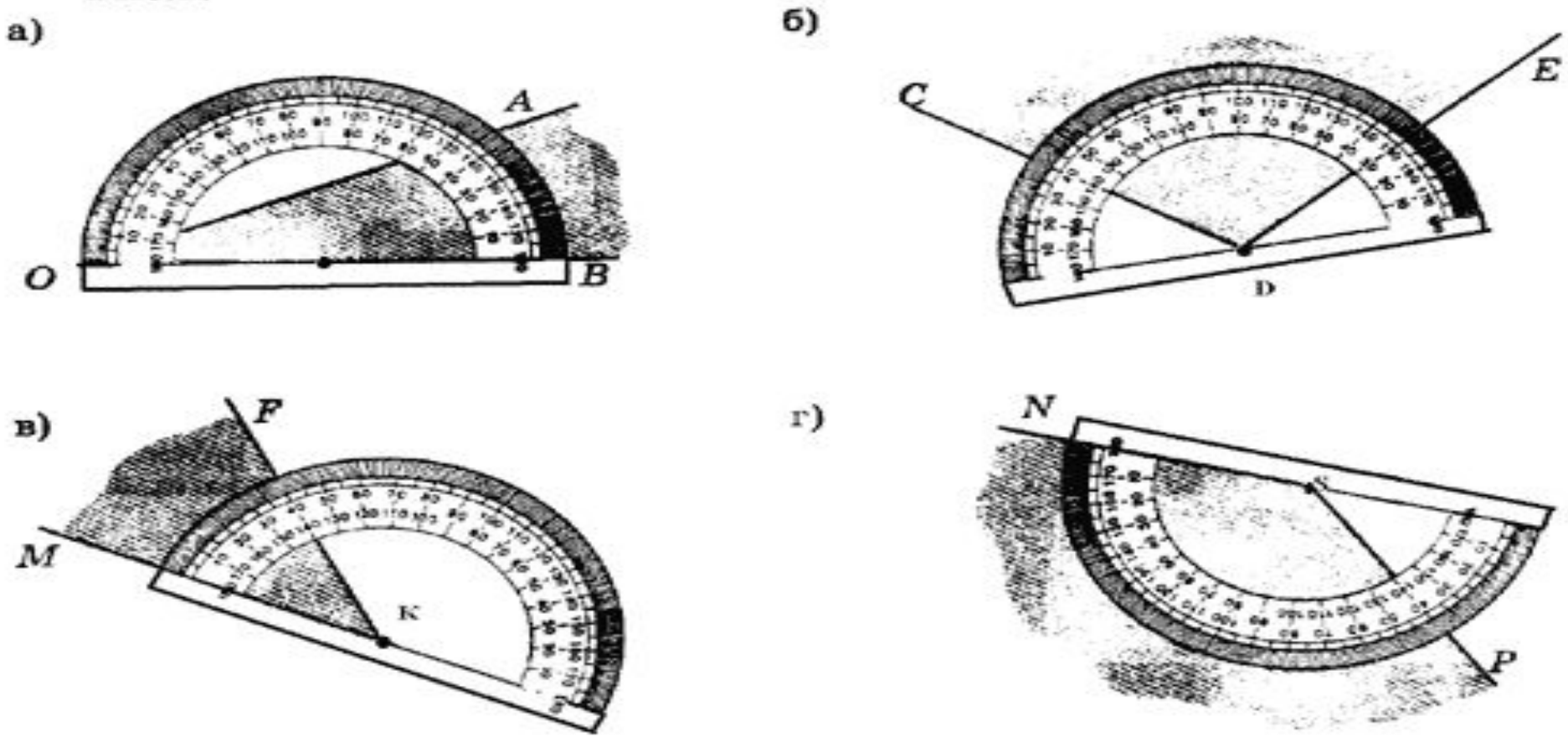

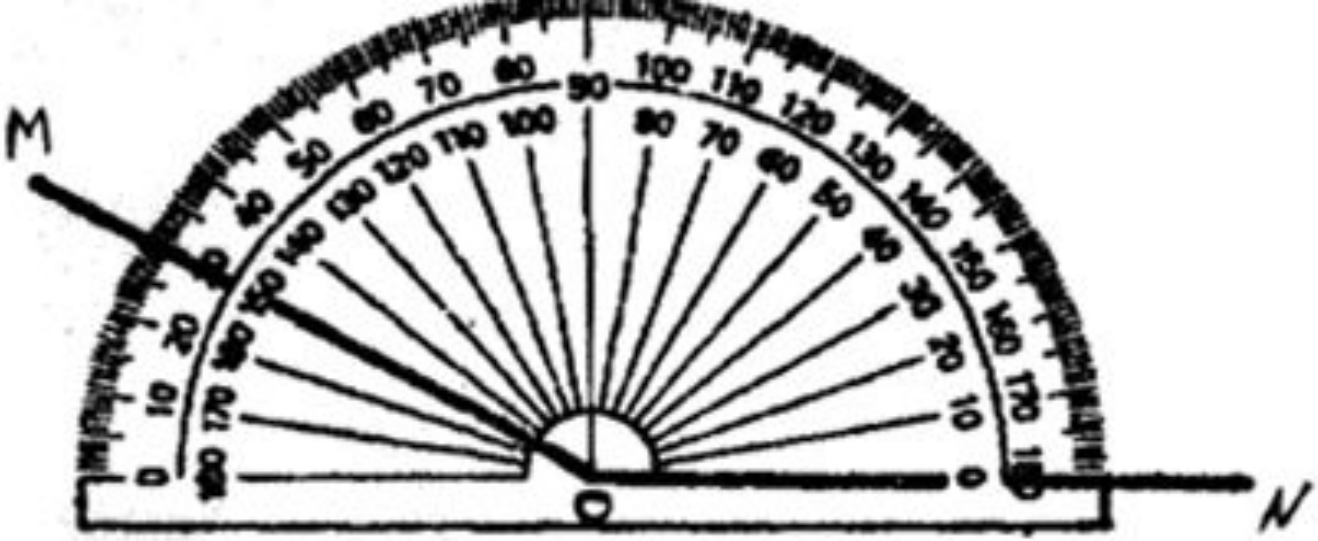

Олег измерил угол MON по алгоритму

1).Совместить вершину угла с центром транспортира.

2).Расположить транспортир так, чтобы сторона угла проходила через начало отсчета на шкале транспортира.

3).Найти штрих на шкале, через который проходит вторая сторона угла.

В результате у него получилось, что MON = 30° . Прав ли он? Если нет, то объясни, в чем его ошибка?

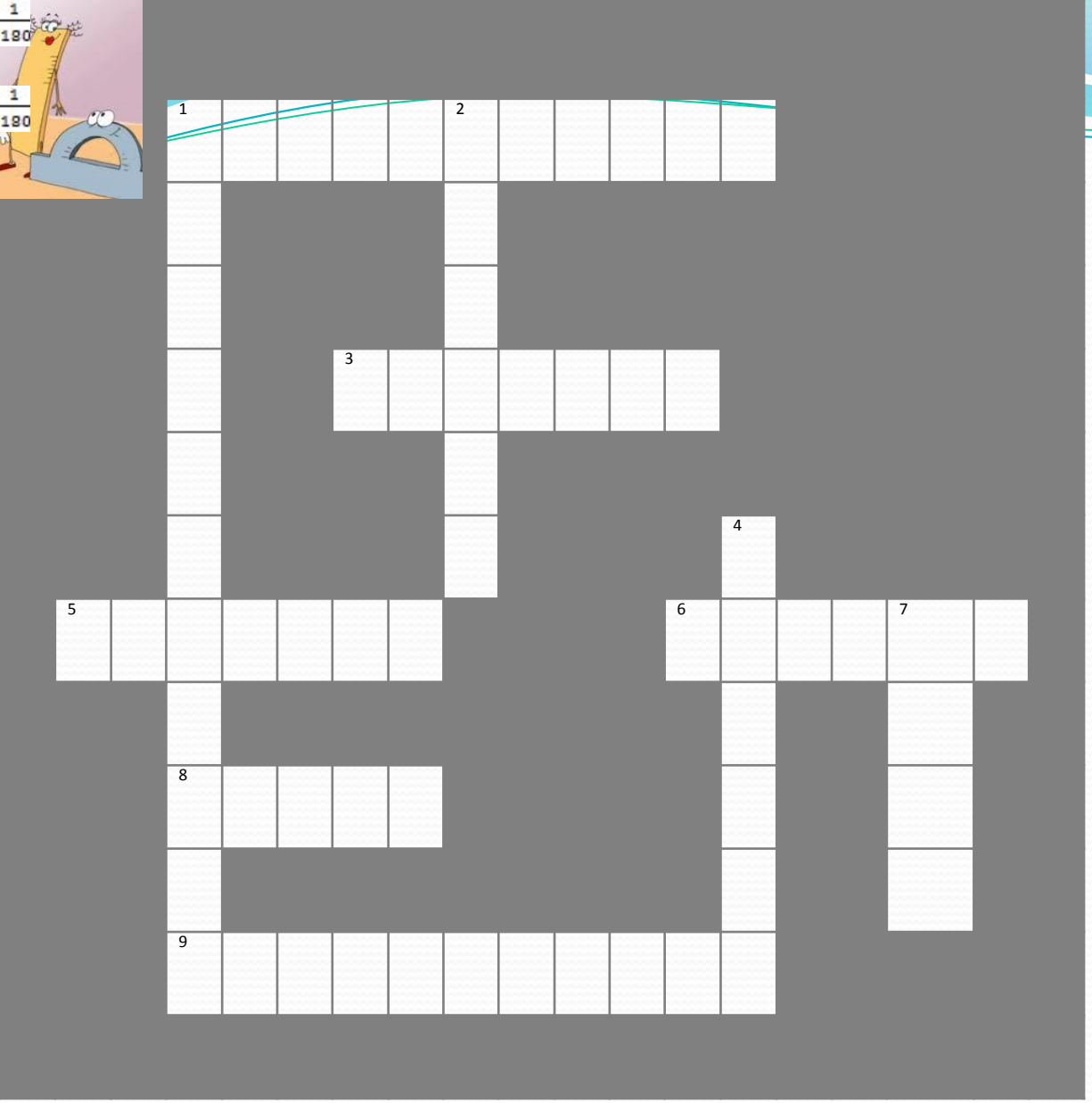

1. *(по горизонтали)* Как называется чертёжный инструмент для построения прямых углов?

1. *(по вертикали)* Какой инструмент применяют для измерения углов?

2. Как называется угол, который меньше 90^0?

3. Общая точка 2 лучей, образующих угол.

4. Как называется угол, который равен 90^0?

5. Как называются лучи, образующие угол?

6. 1/180 доля развёрнутого угла.

7. Как называется фигура, образованная 2 лучами, выходящими из 1 точки

8. Как называется угол, который больше 90^0?

9. Угол, который образовывают 2 дополнительных друг другу луча.

т	р	е	у	г	о	л	ь	н	и	к
р										
а										
н										
с										
п										
о										
р										
т										
и										
р										

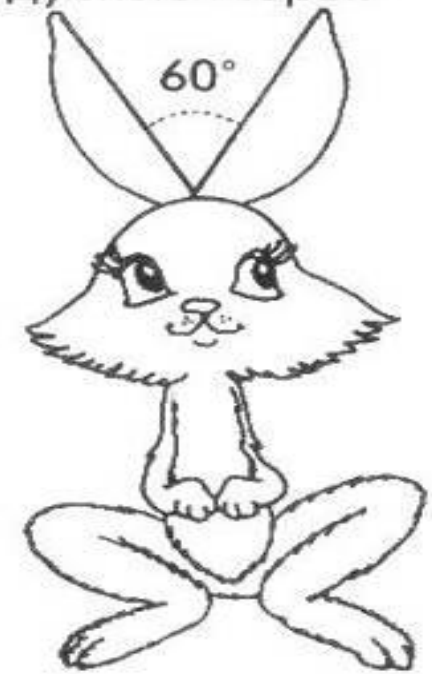

Измерьте углы, изображенные на рисунках, и запишите их градусные меры:

1)

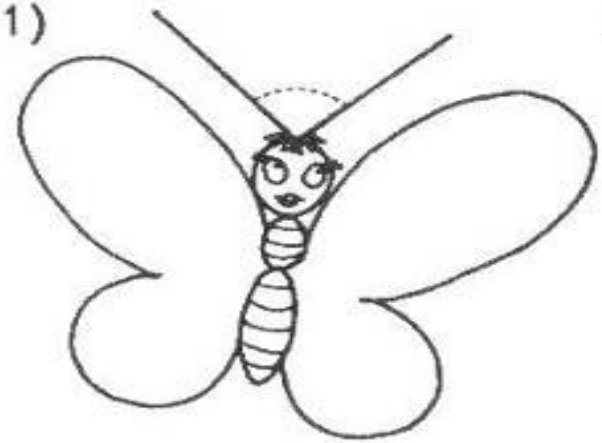

2)

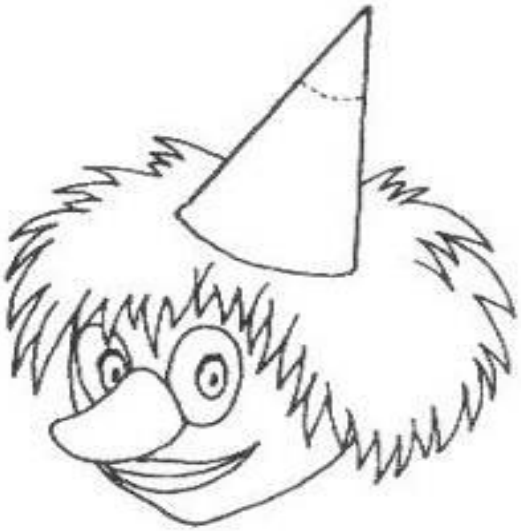

3)

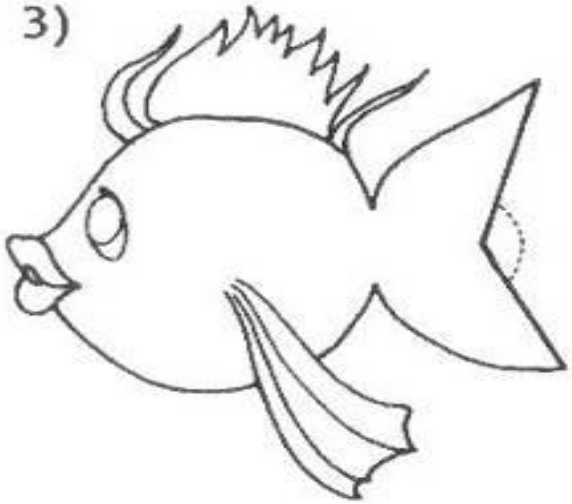

4)

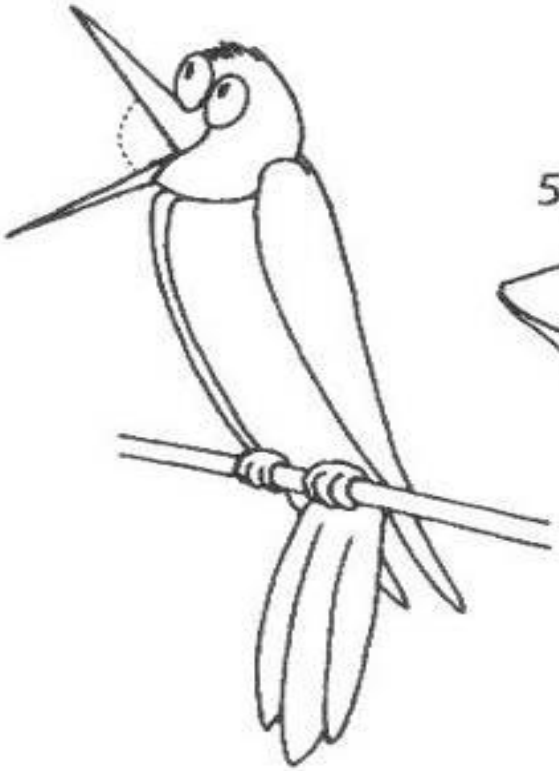

5)

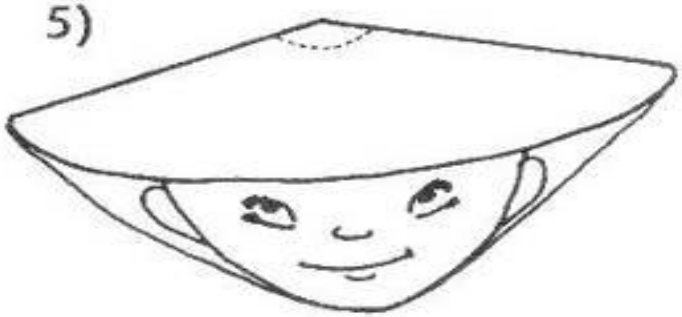

Работа в группах (практическая)

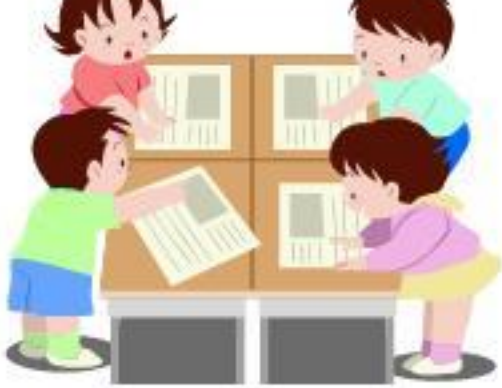

1 группа

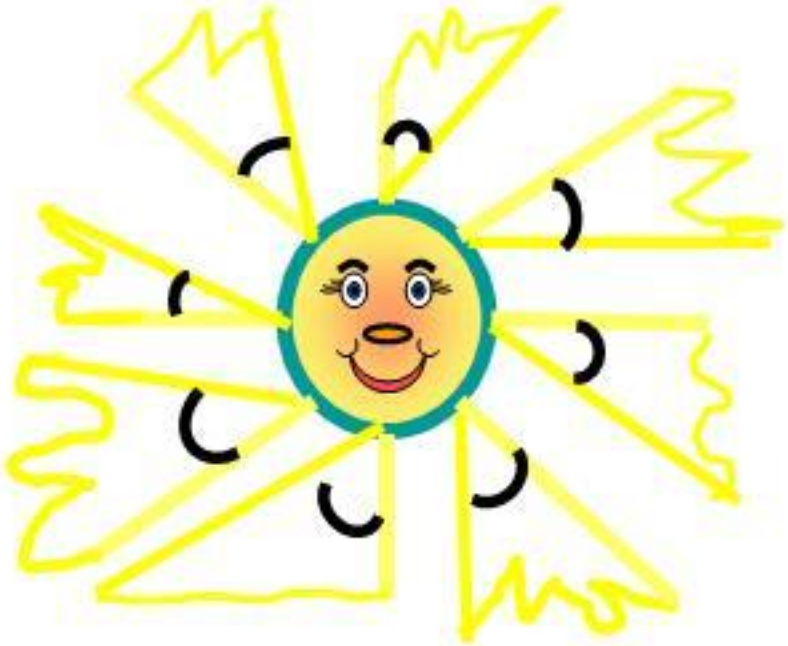

Задание: ИЗМЕРЬТЕ ВЕЛИЧИНУ УГЛОВ НА ЛУЧАХ СОЛНЫШКА

2 группа

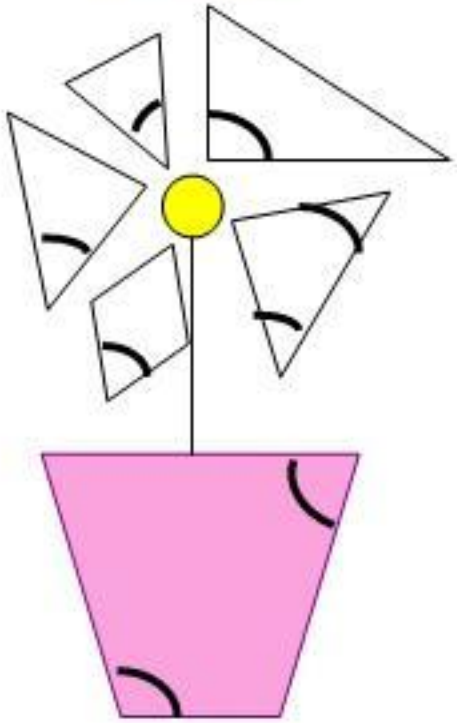

Задание: ИЗМЕРЬТЕ ВЕЛИЧИНЫ УГЛОВ НА РИСУНКЕ