Решение задач на применение теоремы Пифагора

Автор: Рычкова Валентина Геннадьевна,
учитель математики
СОУ «Свердловская СОШ»

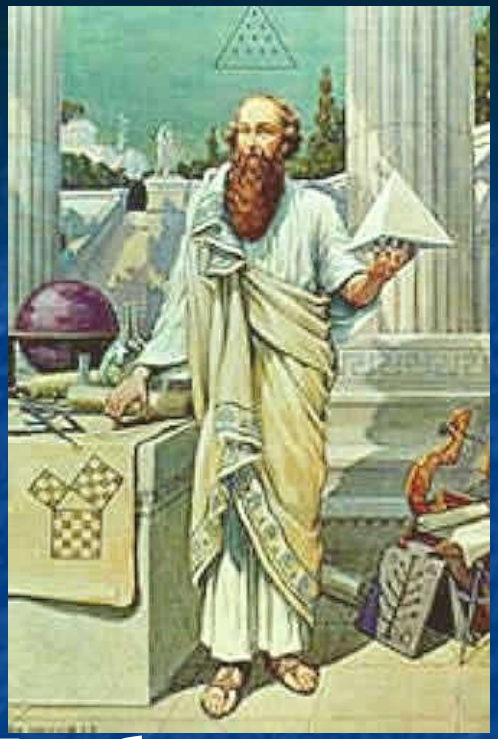

Пифагор Самосский

(ок. 580 – ок. 500 г. до н.э.)

Пребудет истина, как скоро её познает слабый человек!

И ныне теорема Пифагора верна, как и в его далекий век.

Шамиссо

Пифагоровы штаны.

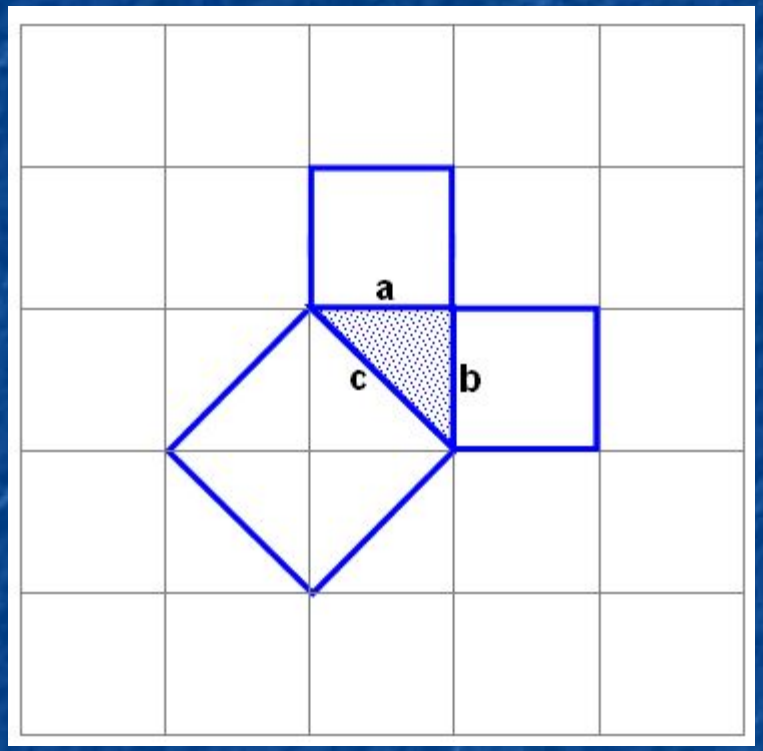

Смотрите, а вот и «Пифагоровы штаны во все стороны равны»

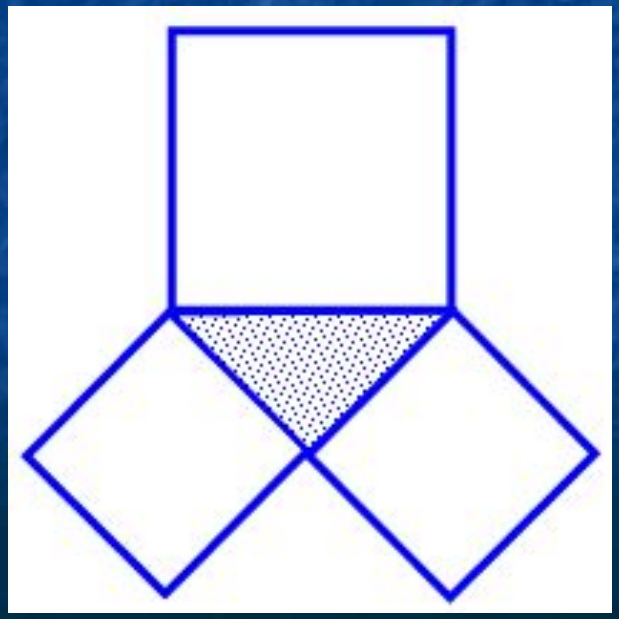

Шаржи.

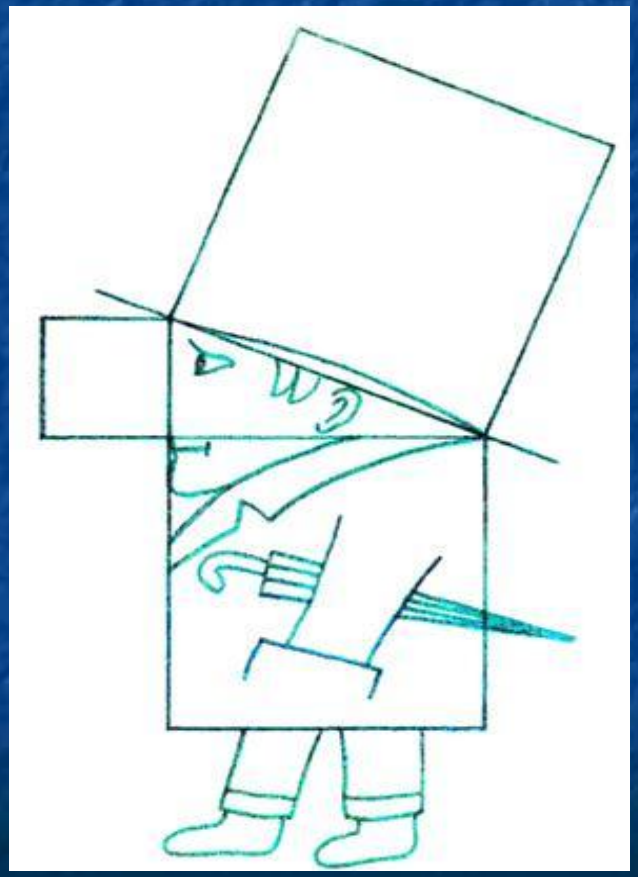

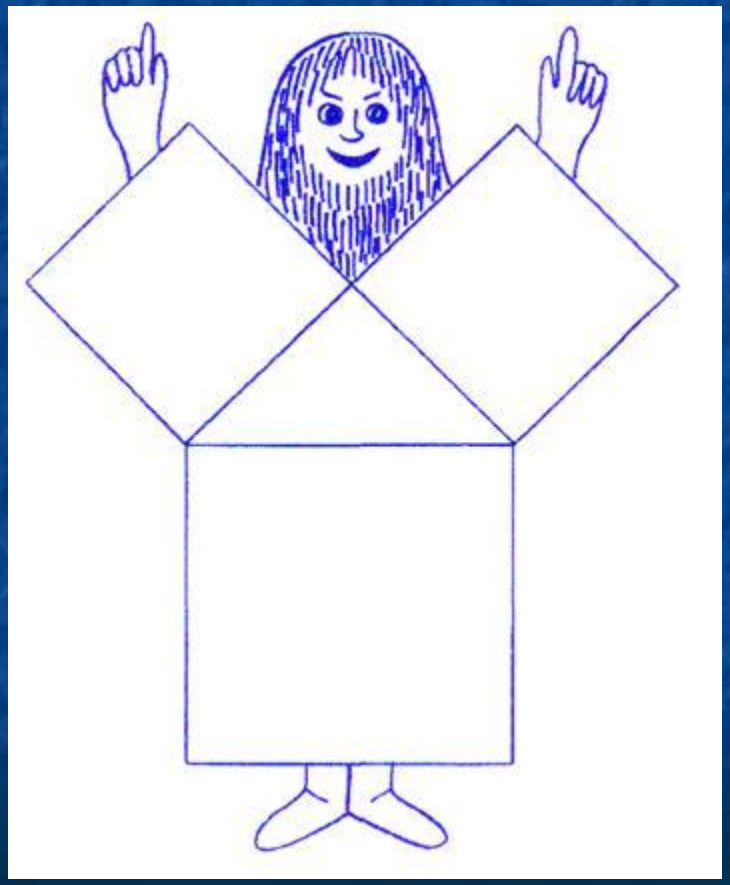

Дерево Пифагора

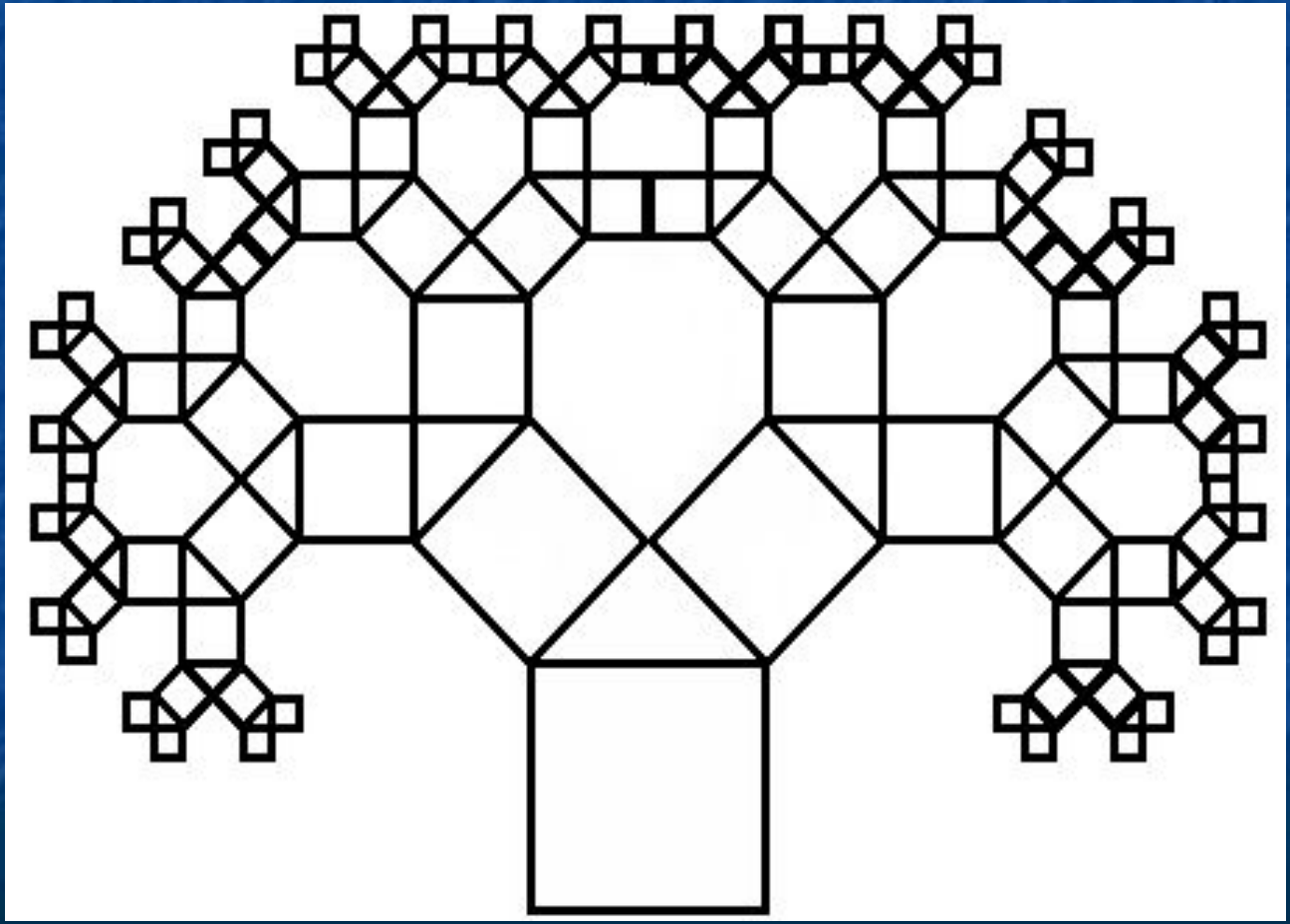

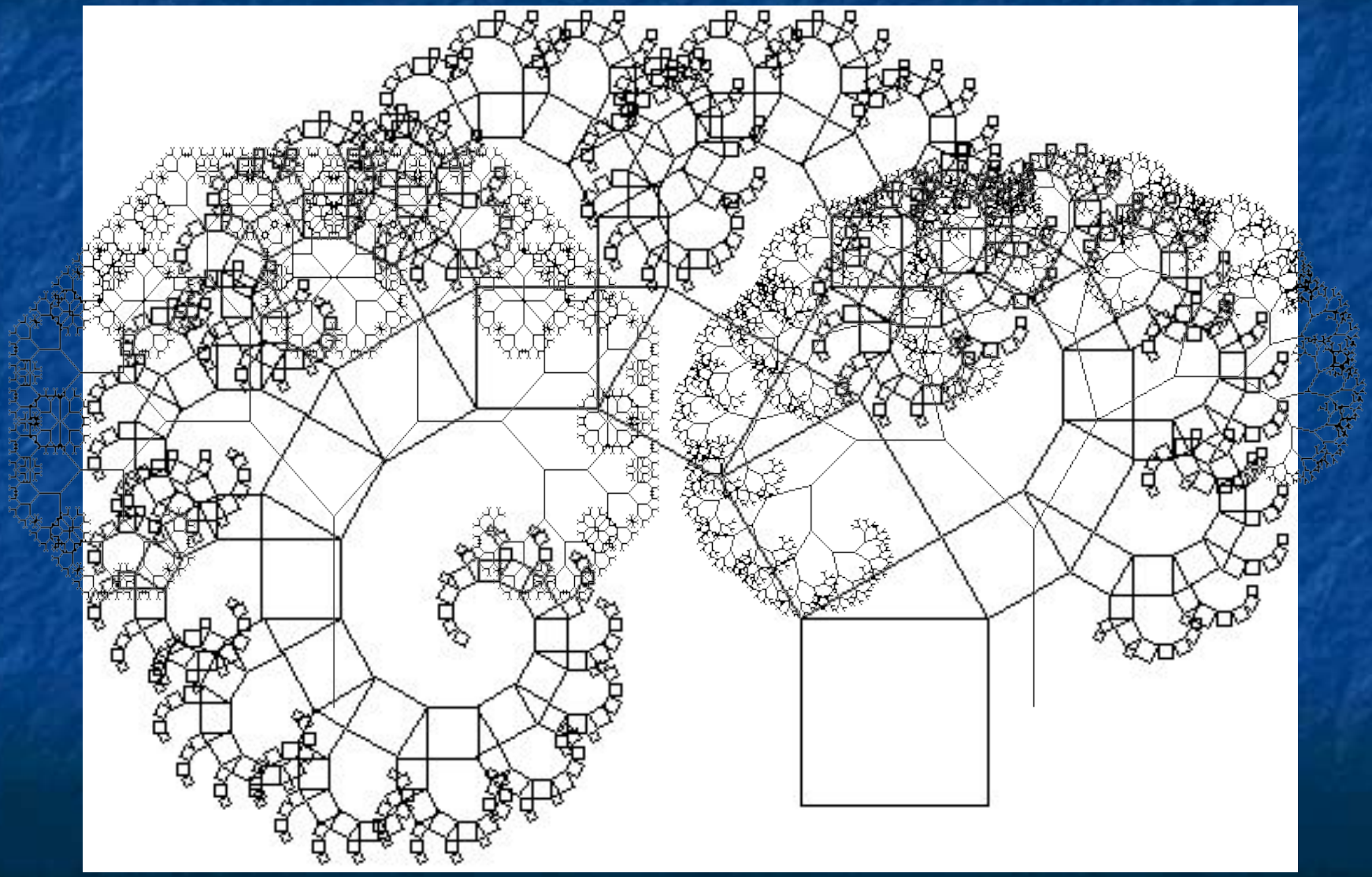

Египетский треугольник

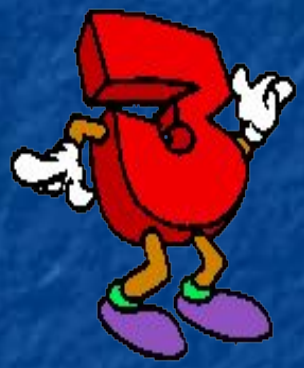

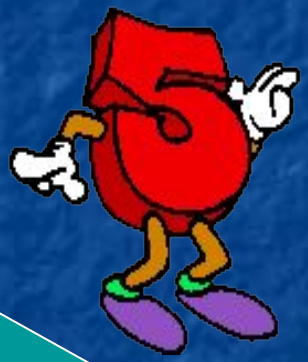

$$5^2 = 4^2 + 3^2$$

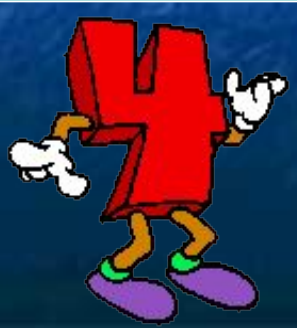

Теорема Пифагора

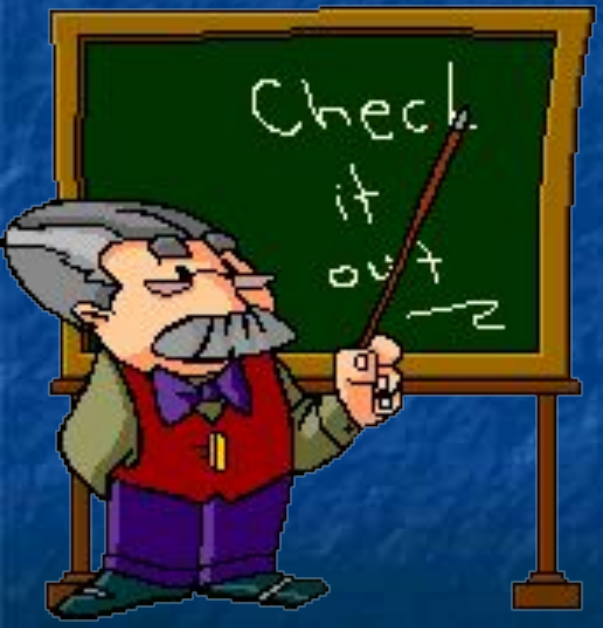

треугольник
И притом с прямым
углом,
То квадрат гипотенузы
Мы всегда легко
найдём:
Катеты в квадрат
возводим,
Сумму степеней
находим
И таким простым
путём

Задача индийского математика *XII* века Бхаскары

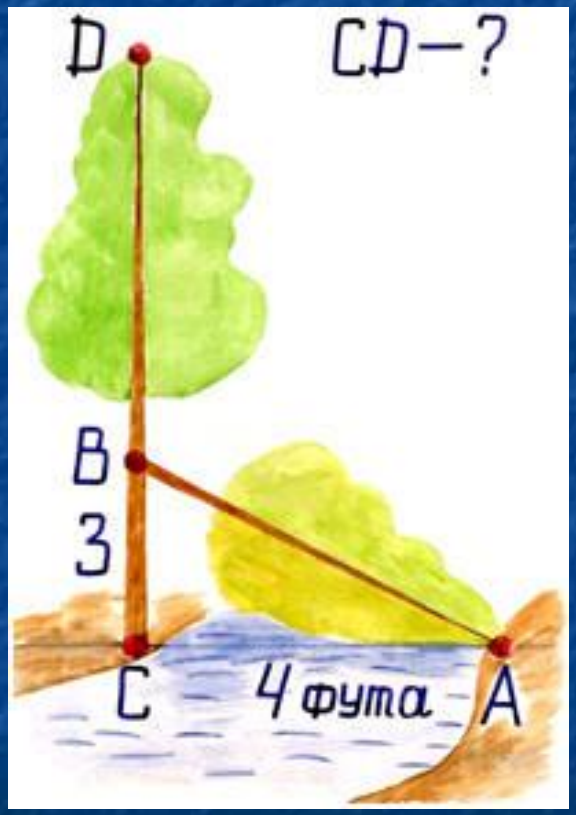

На берегу реки рос тополь одинокий
Вдруг ветра порыв его ствол надломал.
Бедный тополь упал. И угол прямой
С теченьем реки его ствол составлял.
Запомни теперь, что в этом месте река
В четыре лишь фута была широка
Верхушка склонилась у края реки.
Осталось три фута всего от ствола,
Прошу тебя, скоро теперь мне

Задача из учебника "Арифметика" Леонтия Магницкого

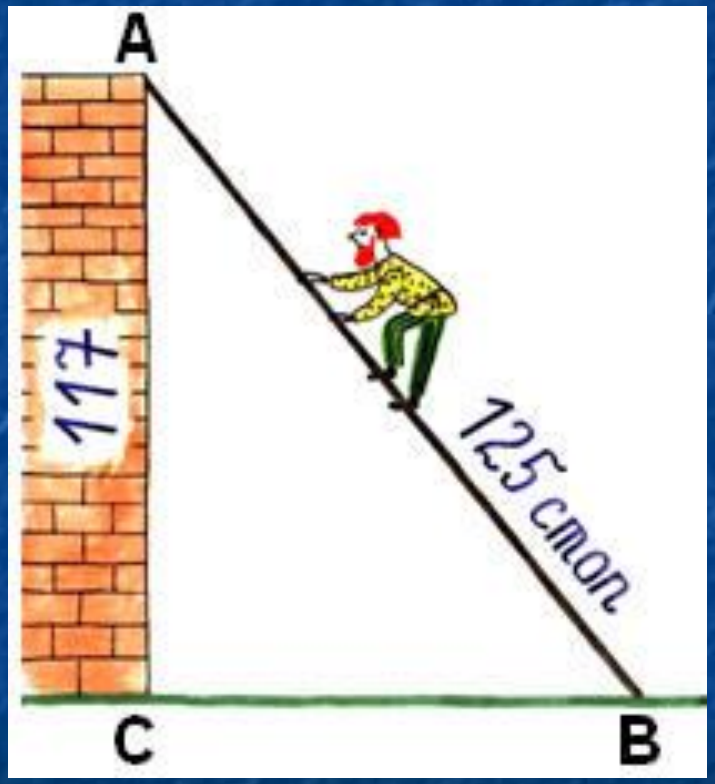

Случися некому человеку к стене лестницу прибрати, стены же тоя высота есть **117** стоп. И обреете лестницу долготью **125** стоп. И ведати хочет, колико стоп сея лестницы нижний конец от стены отстояти имать.

?

Задача из китайской "Математики в девяти книгах"

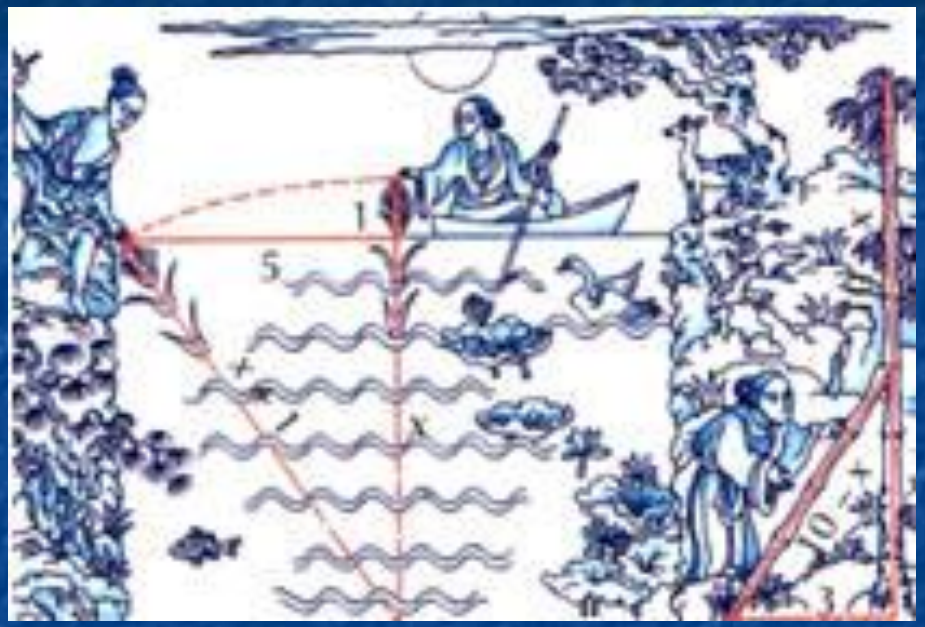

Имеется водоем со стороной в 1 чжан = 10 чи. В центре его растет камыш, который выступает над водой на 1 чи. Если потянуть камыш к берегу, то он как раз коснётся его. Спрашивается: какова глубина воды и какова длина камыша?

У древних индусов был обычай предлагать задачи в стихах:

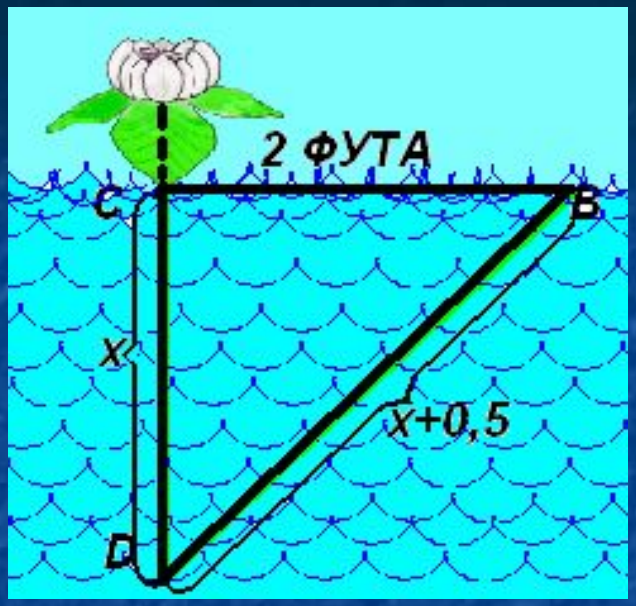

Над озером тихим, с полфута размером,
Высился лотоса цвет. Он рос одиноко.
И ветер порывом отнес его в сторону.
Нет боле цветка над водой.
Нашел же рыбак его ранней весной
В двух футах от места, где рос.
Итак, предложу я вопрос:
Как озера вода глубока?

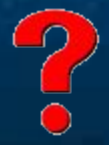

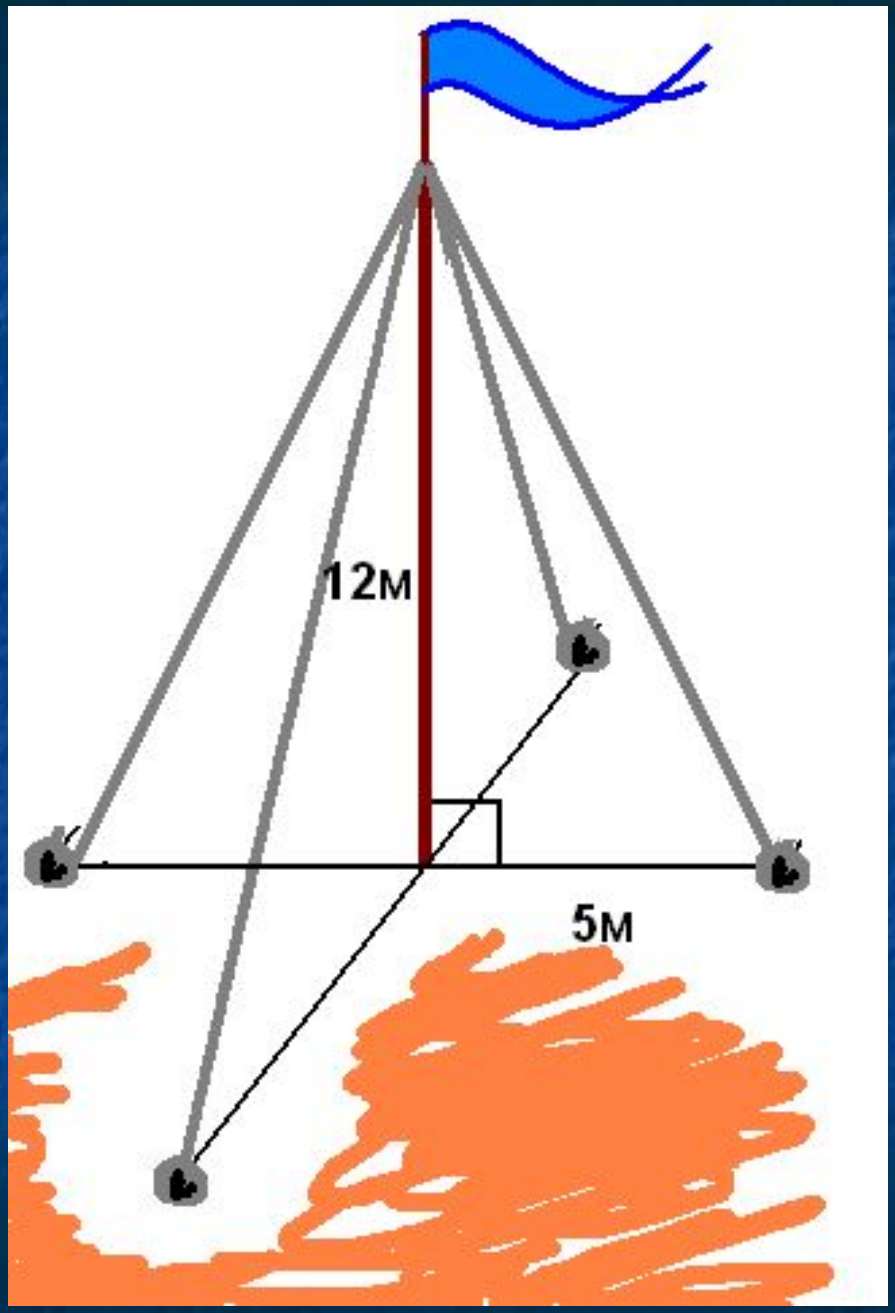

Для крепления мачты нужно установить 4 троса. Один конец каждого троса должен укрепиться на высоте 12м, другой на земле на расстоянии 5м от мачты. Хватит ли 50м троса для крепления мачты?

Домашнее задание.

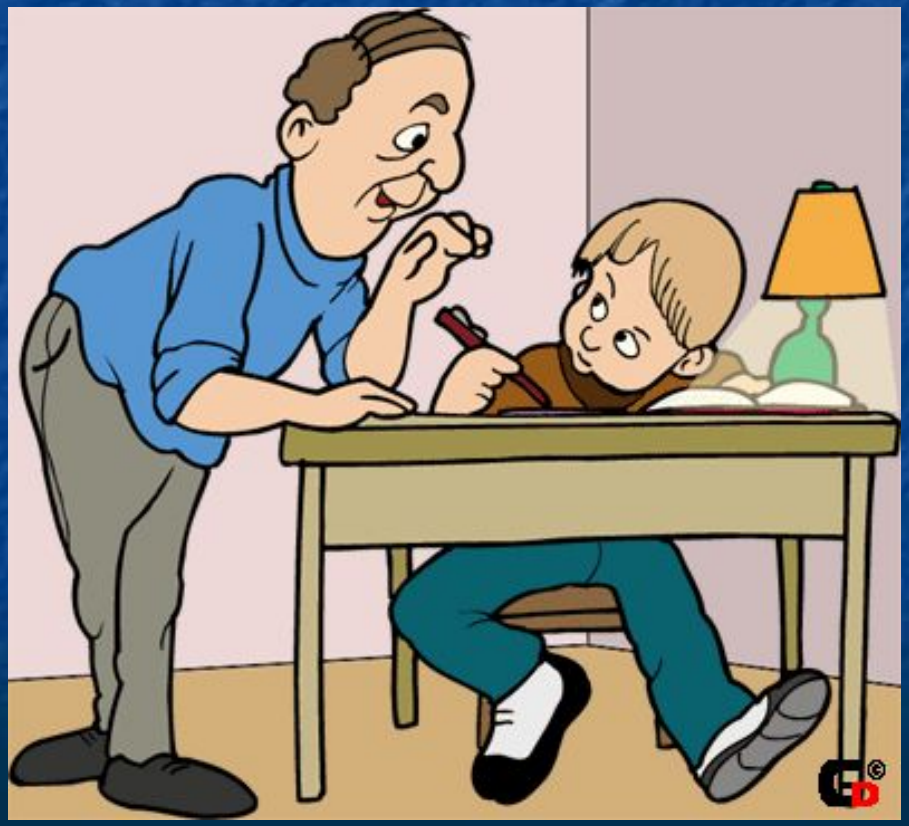