Безопасное колесо

Знатоки правил дорожного движения

Тренинг 2

Вопрос № 1.

ВОПРОС № 1

КТО ИЗ УЧАСТНИКОВ ДОРОЖНОГО ДВИЖЕНИЯ ПРОЕДЕТ ПЕРЕКРЕСТОК ПЕРВЫМ?

00:25

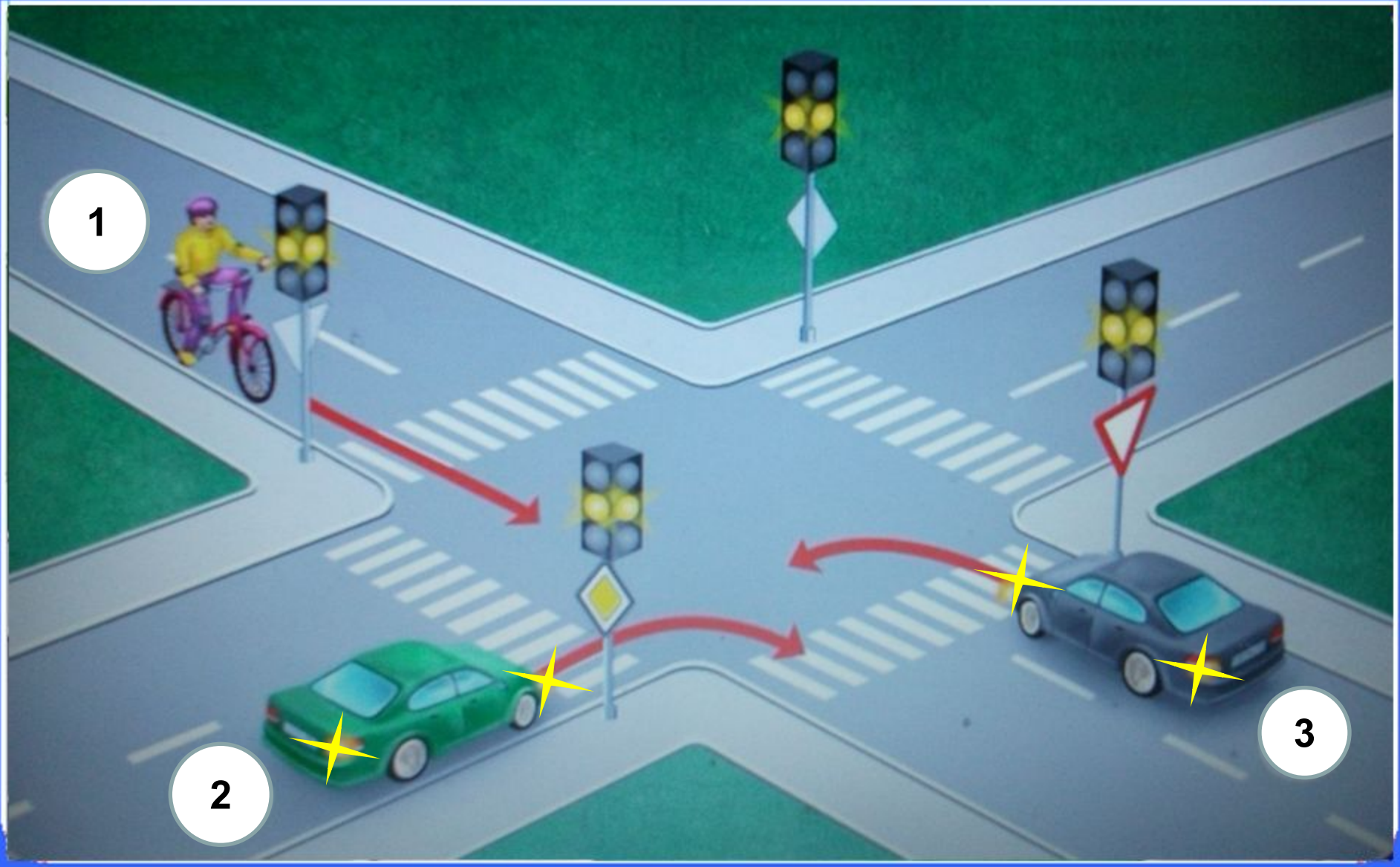

Вопрос № 2.

ВОПРОС № 2

КТО ИЗ УЧАСТНИКОВ ДОРОЖНОГО ДВИЖЕНИЯ ПРОЕДЕТ ПЕРЕКРЕСТОК ВТОРЫМ ?

00:25

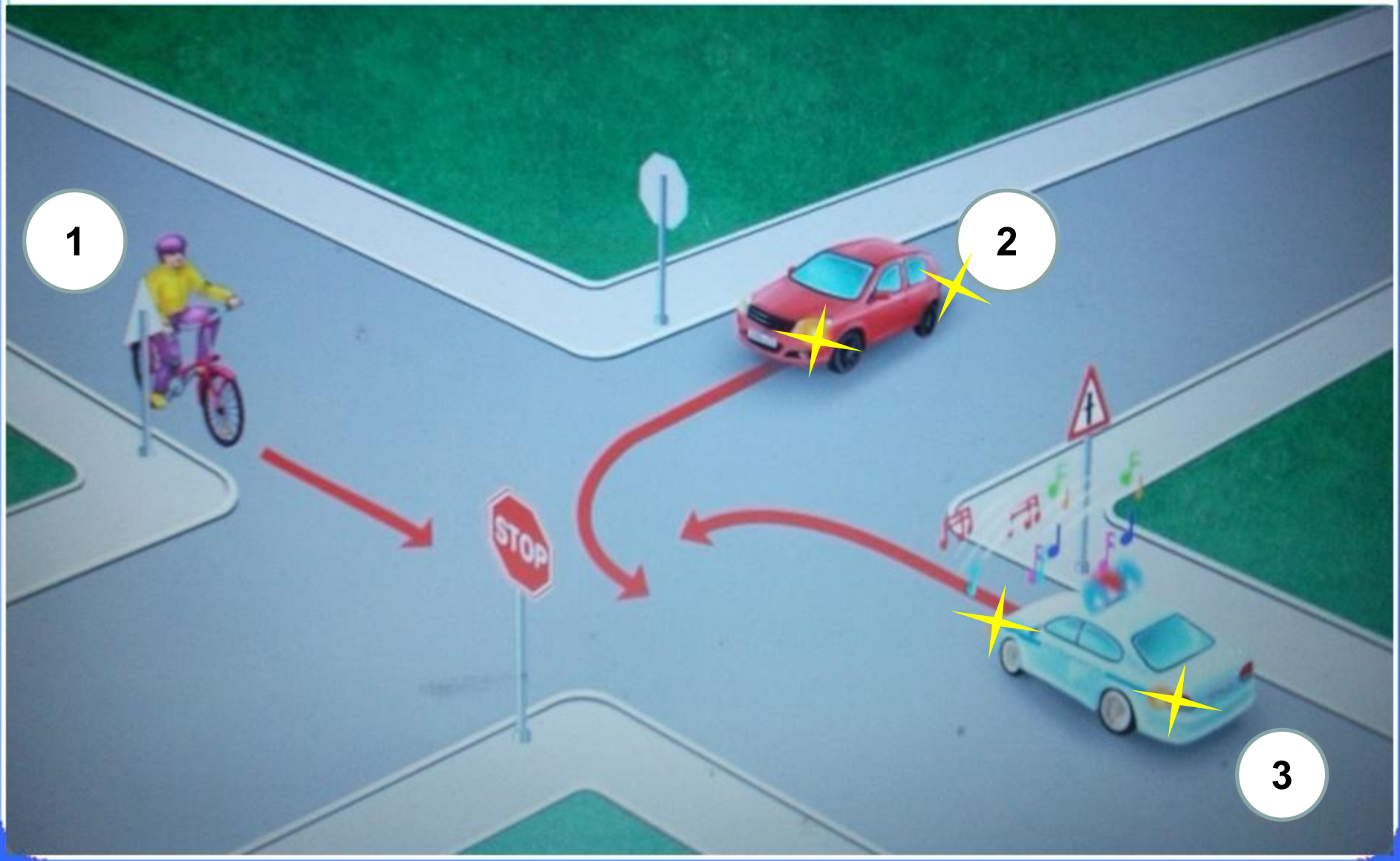

Вопрос № 3.

ВОПРОС № 3

КТО ИЗ УЧАСТНИКОВ ДОРОЖНОГО ДВИЖЕНИЯ ПРОЕДЕТ ПЕРЕКРЕСТОК ТРЕТЬИМ ?

00:25

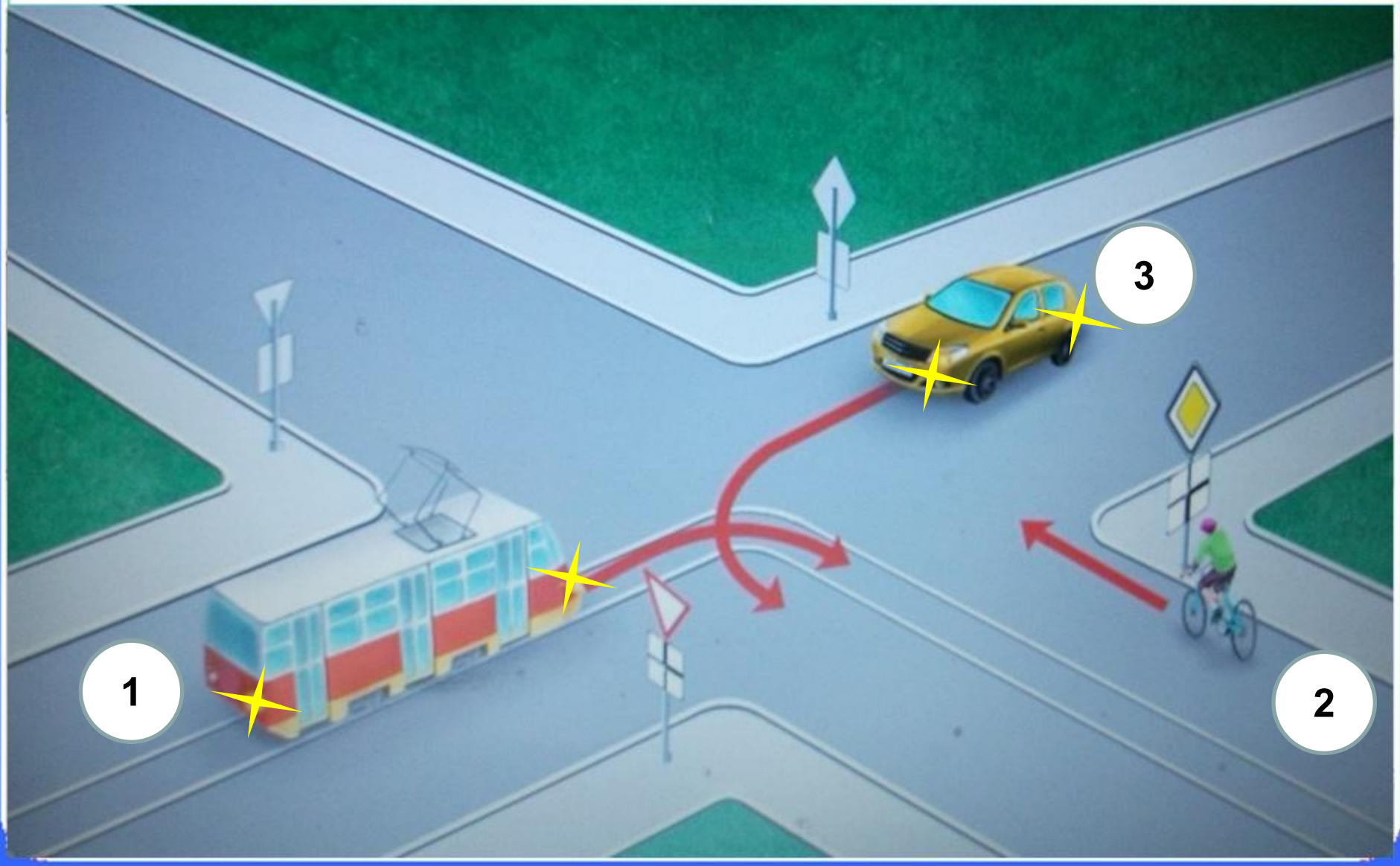

Вопрос № 4.

ВОПРОС № 4

КОМУ ДОЛЖЕН УСТУПИТЬ ДОРОГУ ВОДИТЕЛЬ АВТОМОБИЛЯ № 2 ?

00:25

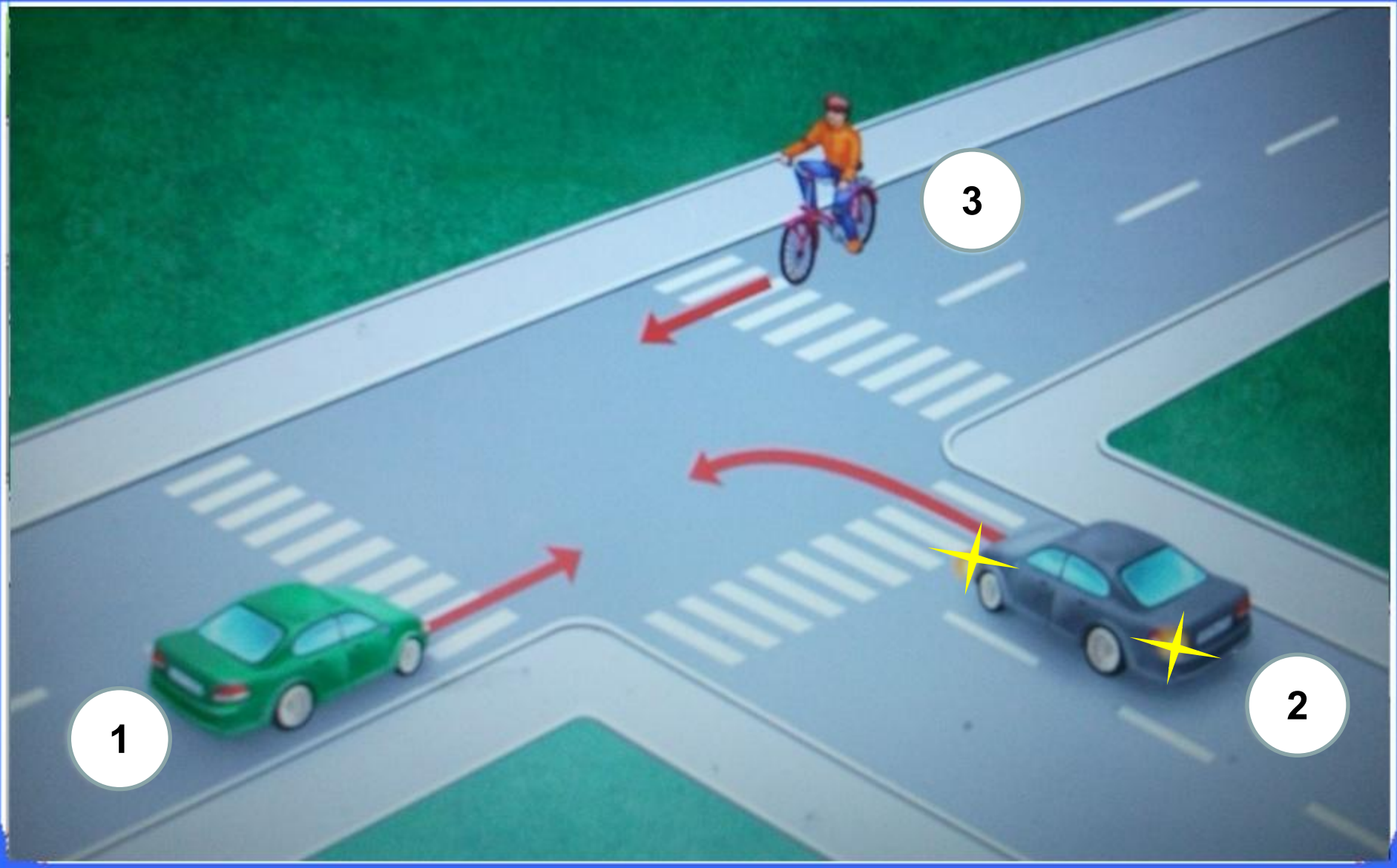

Вопрос № 5.

ВОПРОС № 5

ОПРЕДЕЛИТЕ ОЧЕРЕДНОСТЬ ПРОЕЗДА ПЕРЕКРЕСТКА .

00:25

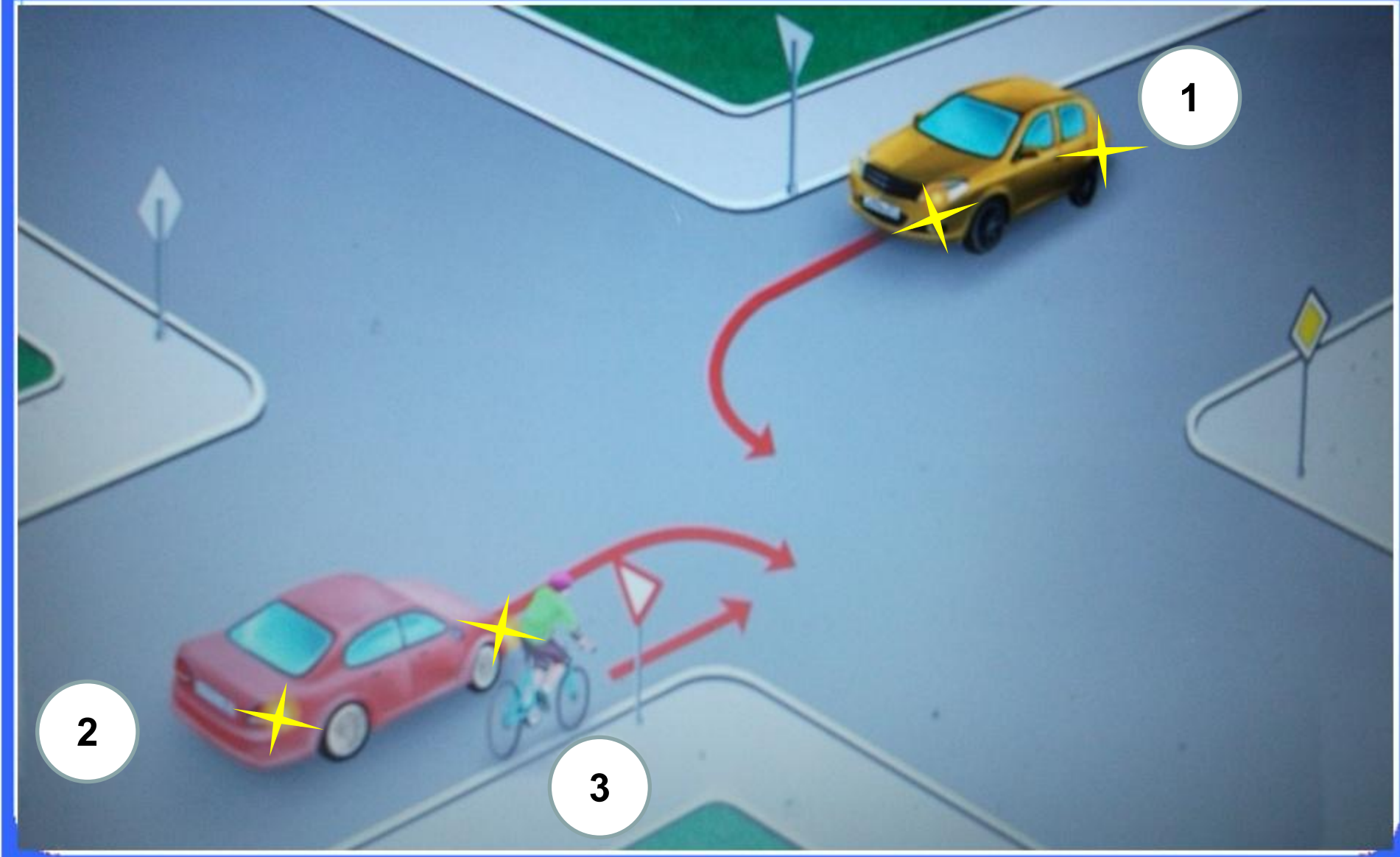

Вопрос № 6.

ВОПРОС № 6

Определите кто проедет перекресток последним?

00:25

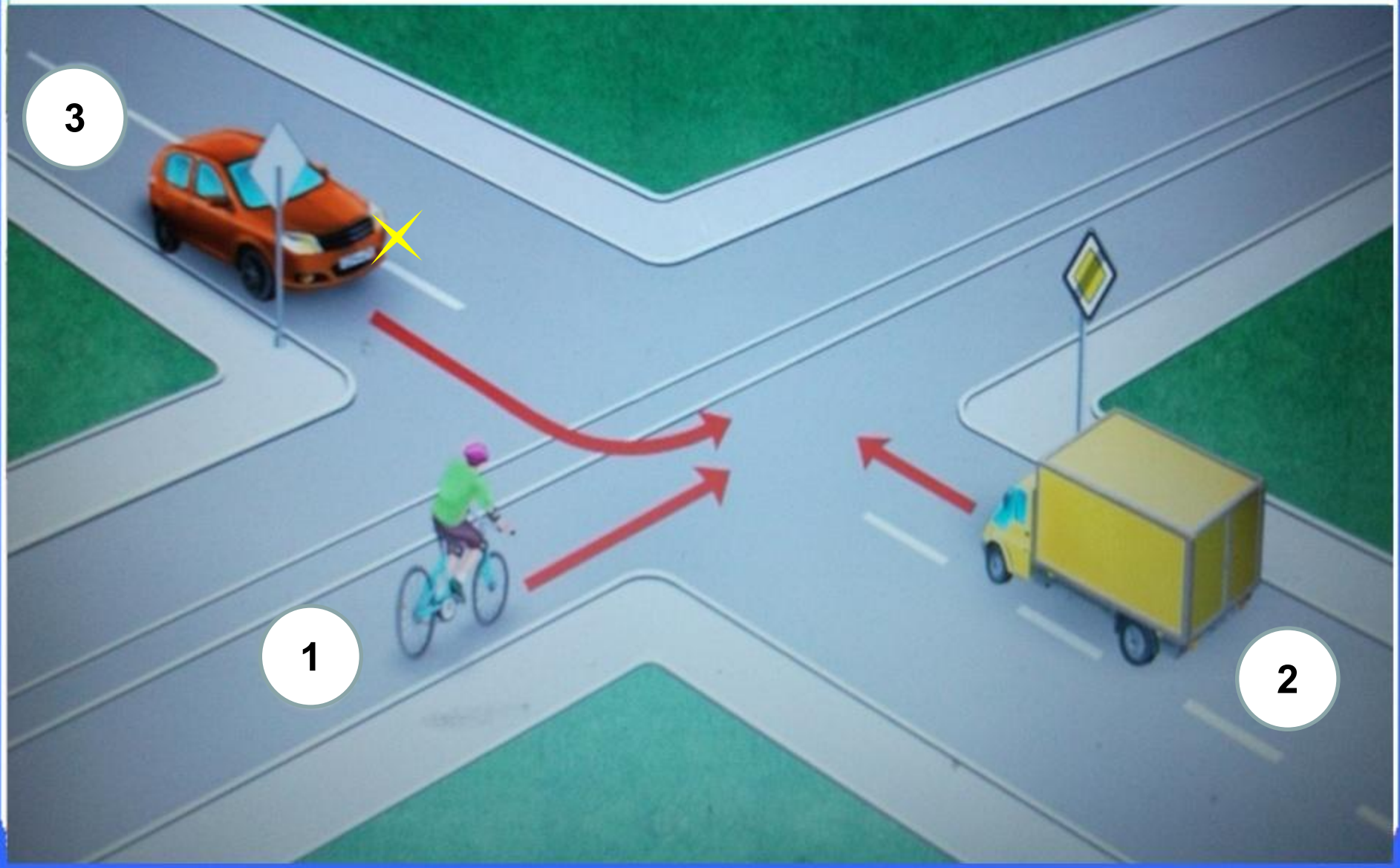

Вопрос № 7.

ВОПРОС № 7

ОПРЕДЕЛИТЕ КОМУ ДВИЖЕНИЕ ЗАПРЕЩЕНО ?

00:25

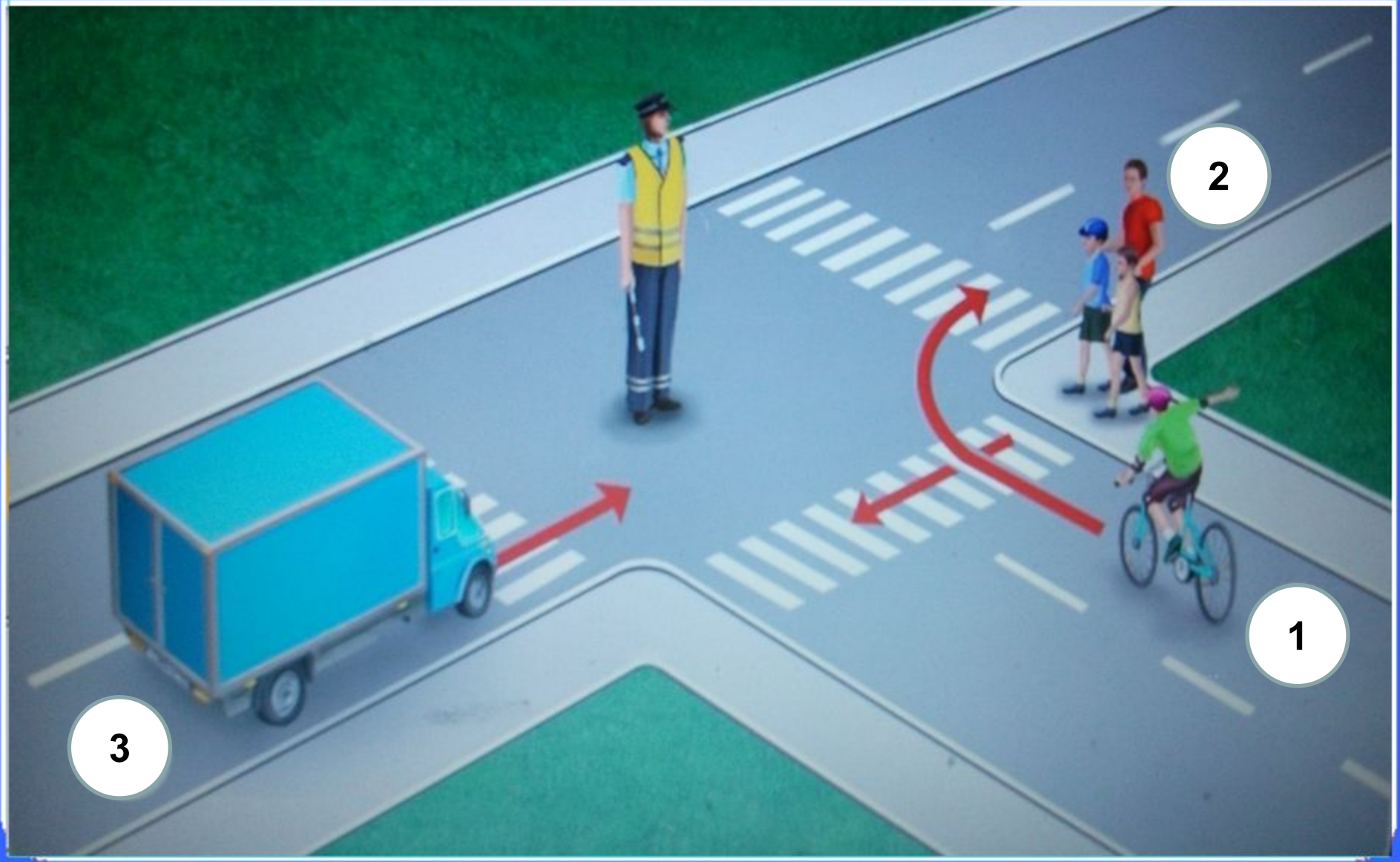

Вопрос № 8.

ВОПРОС № 8

ОПРЕДЕЛИТЕ КОМУ ДВИЖЕНИЕ РАЗРЕШЕНО ?

00:25

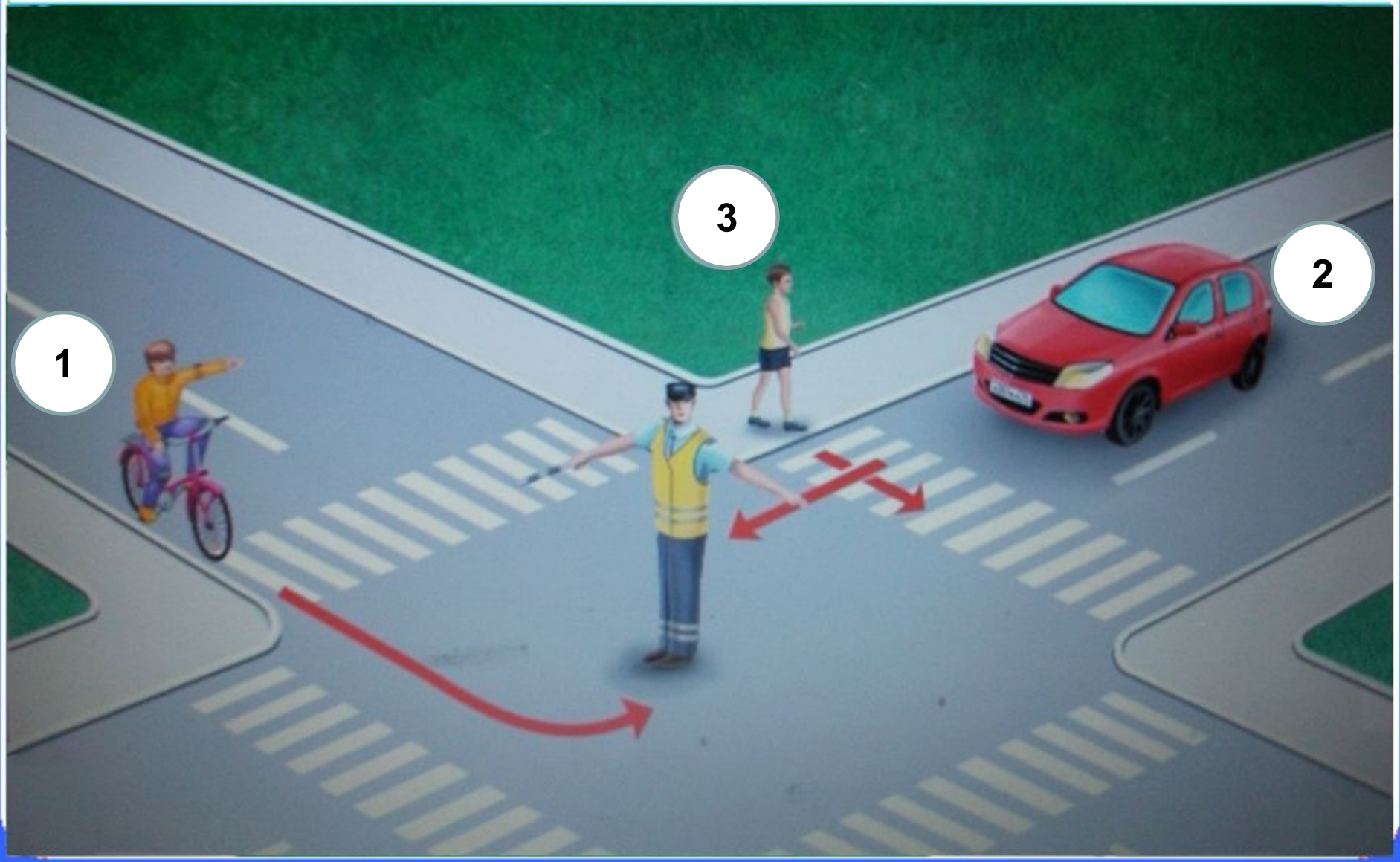

Вопрос № 9.

ВОПРОС
№ 9

ПОСМОТРИТЕ ВНИМАТЕЛЬНО
НА ДОРОЖНУЮ СИТУАЦИЮ.

00:30

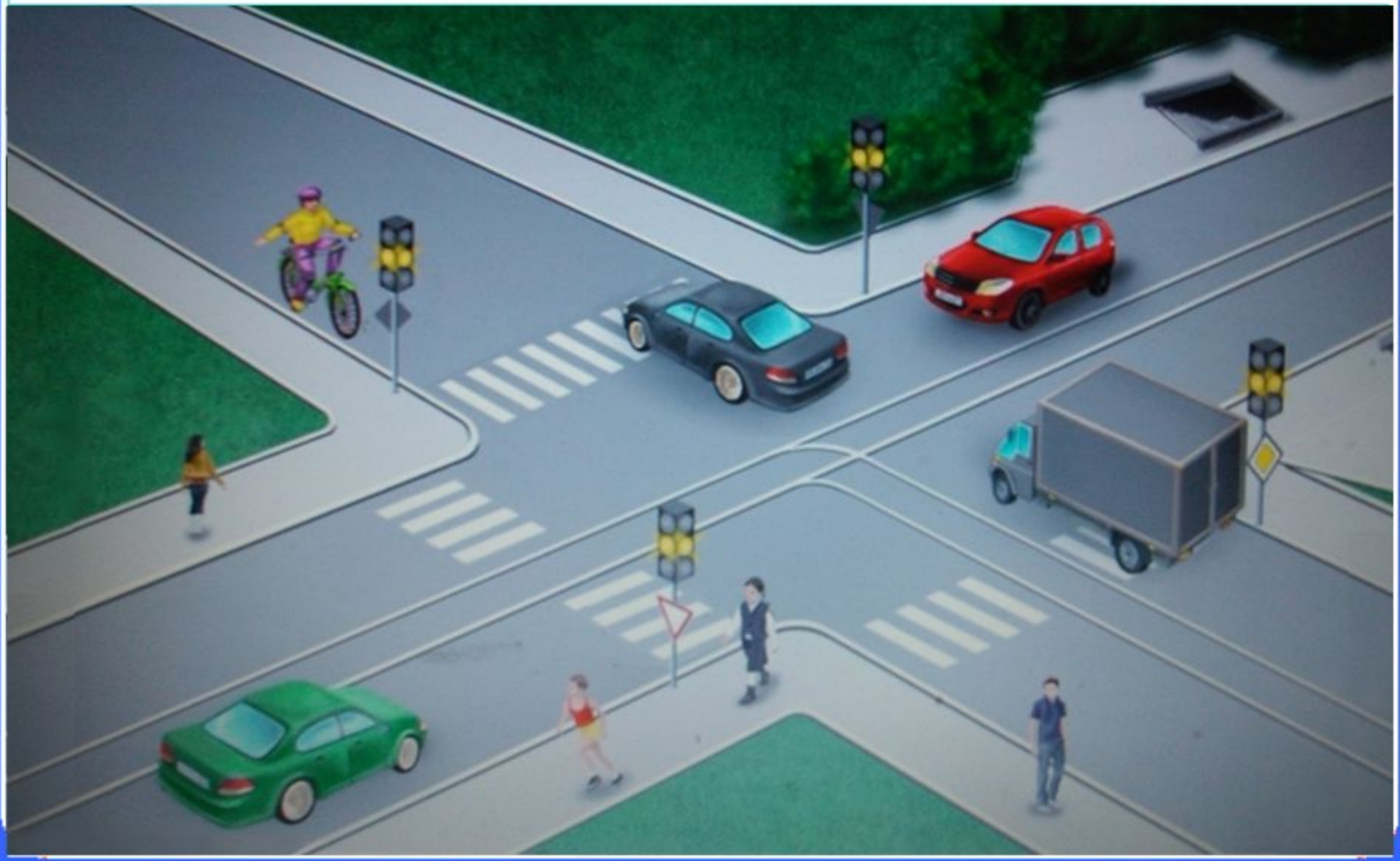

Выберите фрагменты относящиеся к изображению.

ВОПРОС
№ 9

Выберите фрагменты относящиеся к изображению.

00:15

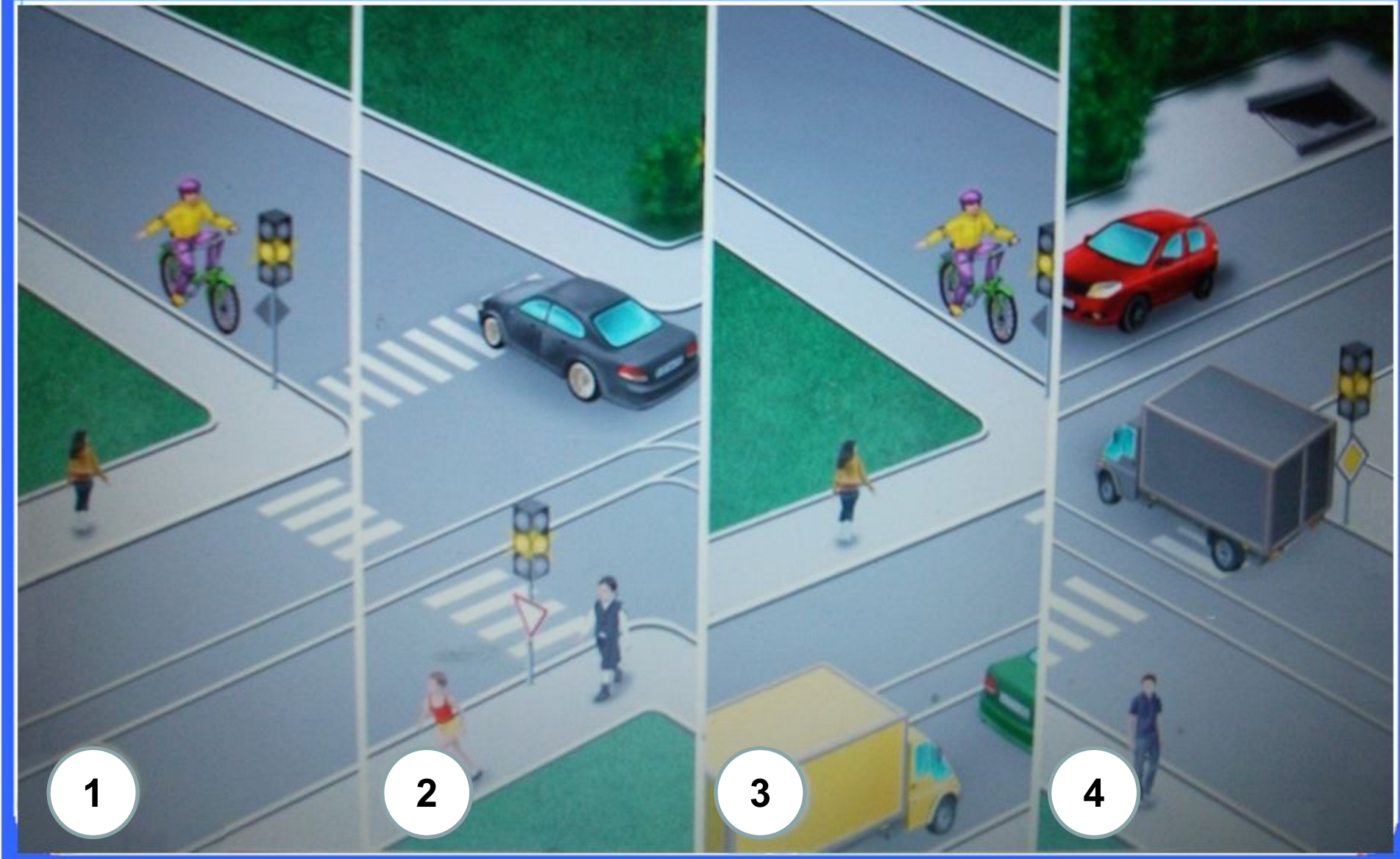

Вопрос № 10.

ВОПРОС
№ 10

ПОСМОТРИТЕ ВНИМАТЕЛЬНО
НА ДОРОЖНУЮ СИТУАЦИЮ.

00:30

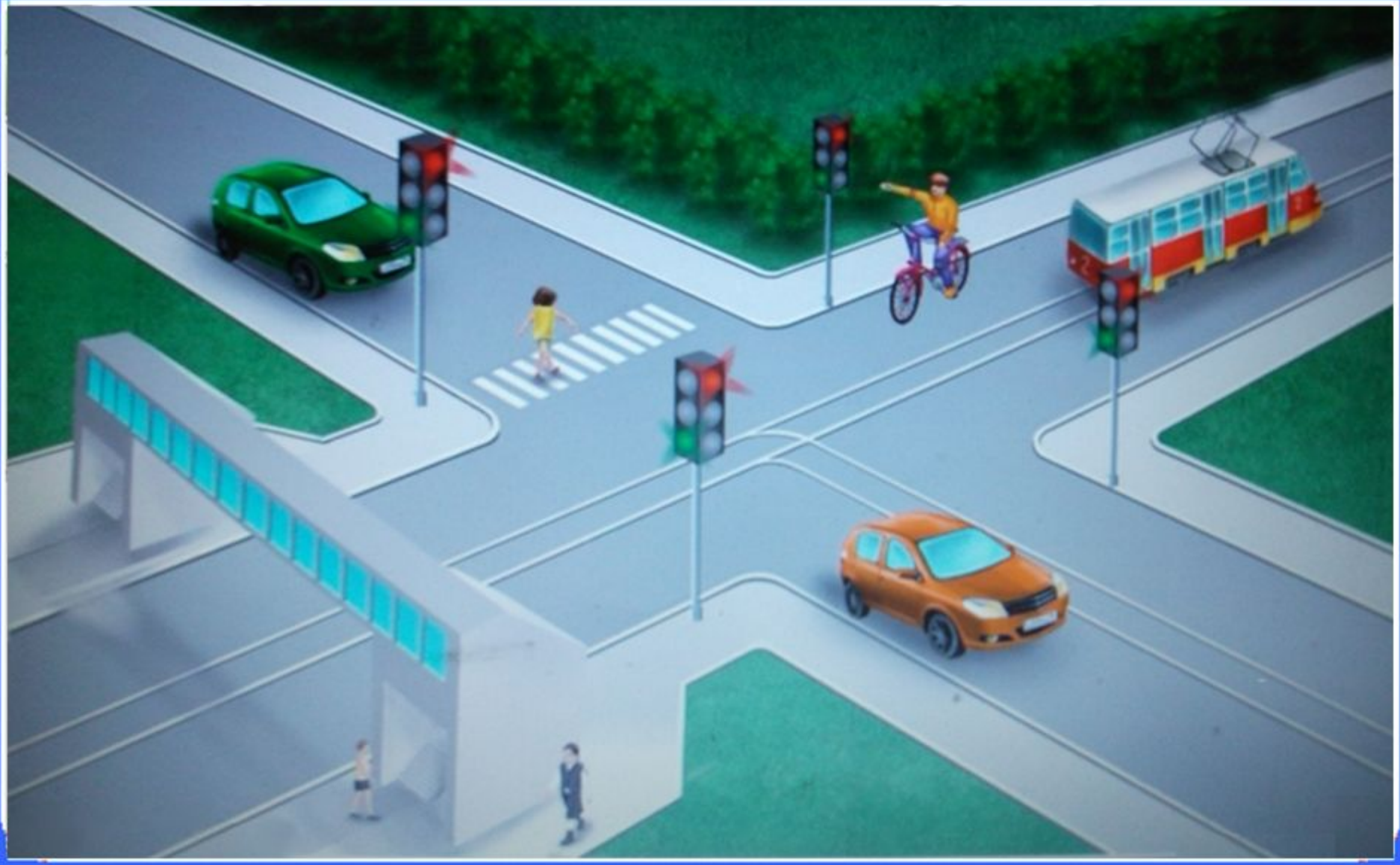

Выберите фрагменты не относящиеся к изображению.

ВОПРОС
№ 10

Выберите фрагменты не относящиеся к изображению.

00:15

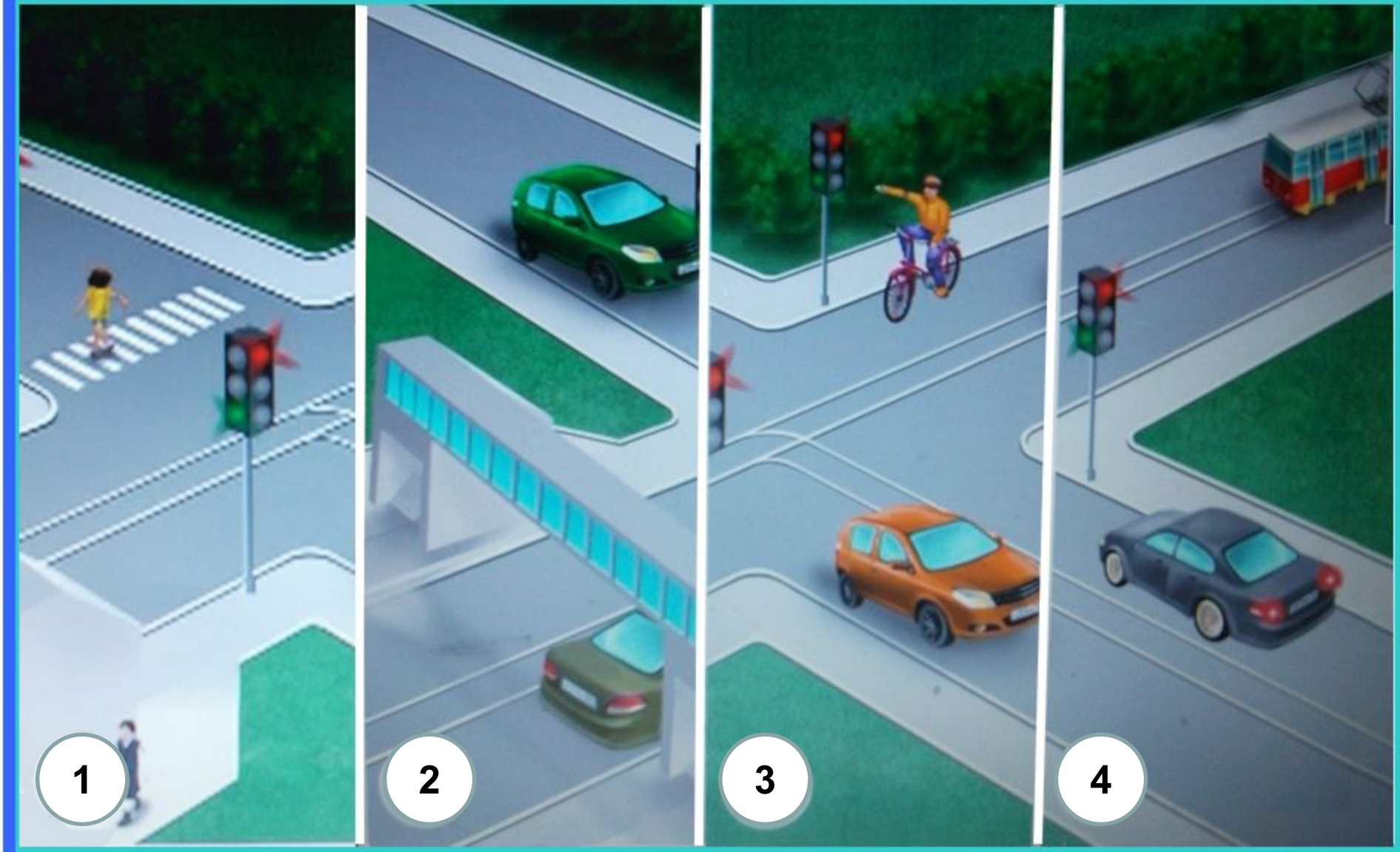

Вопрос № 11.

ВОПРОС № 11

Какие из предложенных предметов входят в защитную экипировку велосипедиста?

00:30

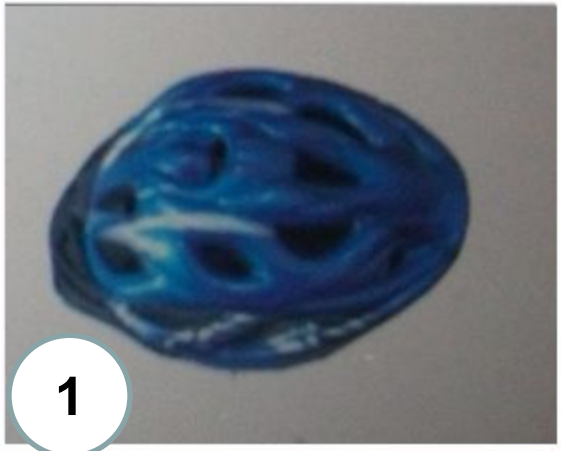

Шлем

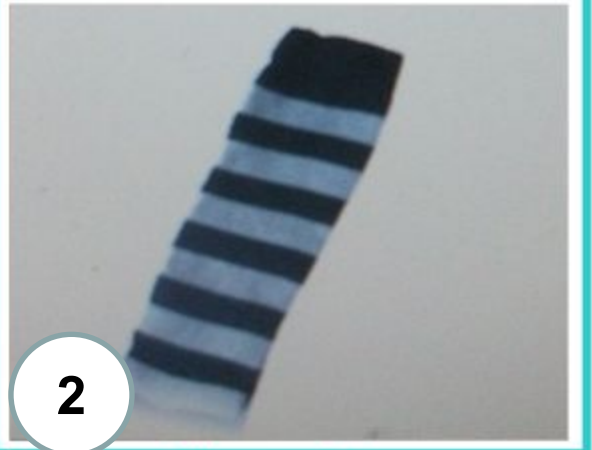

Гольфы

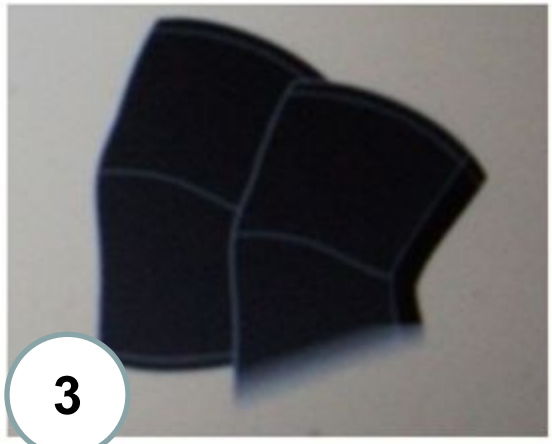

Наколенники

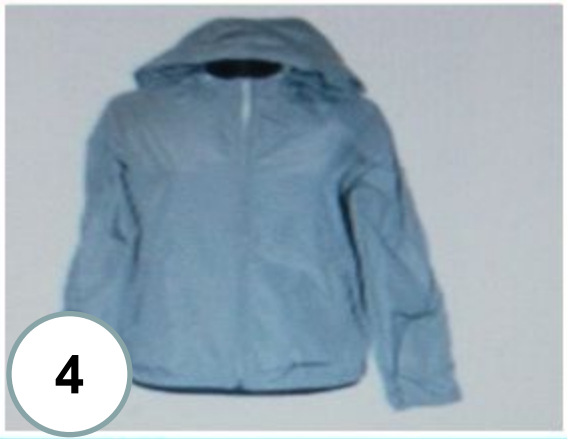

Ветровка

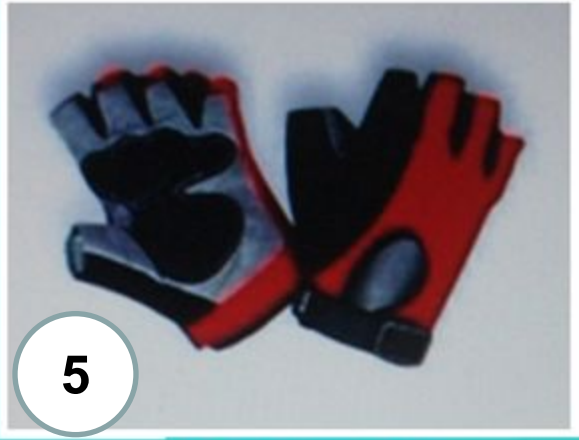

Перчатки

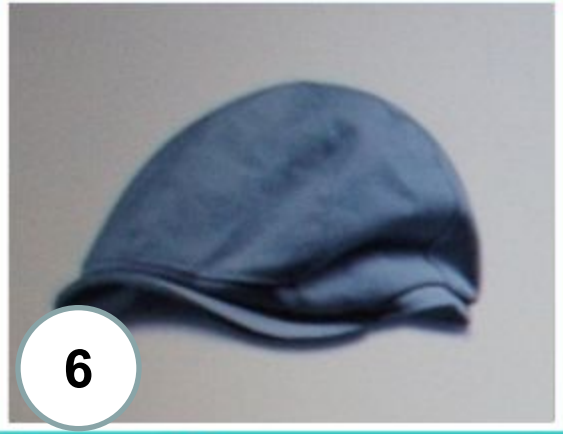

Кепка

Вопрос № 12.

ВОПРОС № 12

КАКАЯ ДЕТАЛЬ ВЕЛОСИПЕДА НАЗВАННА ПРАВИЛЬНО?

00:30

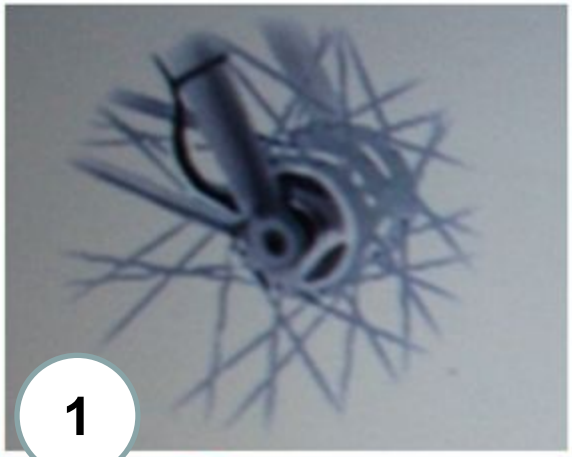

1 Втулка

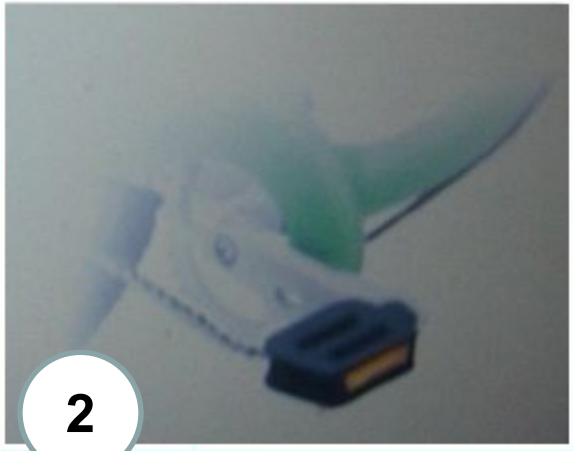

2 Педаль

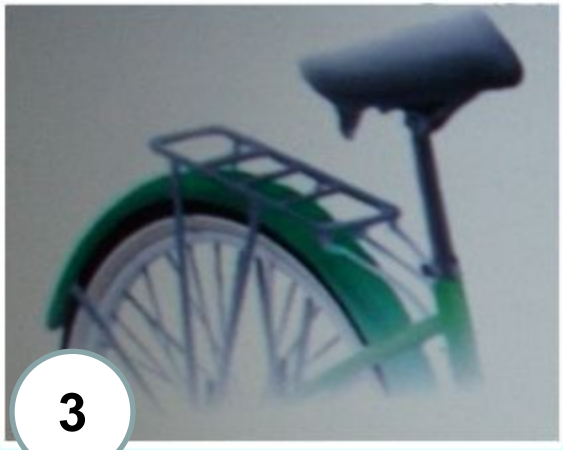

3 Звездочка

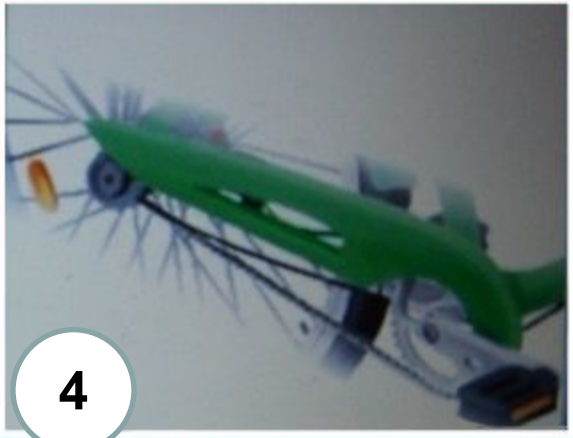

4 Цепь

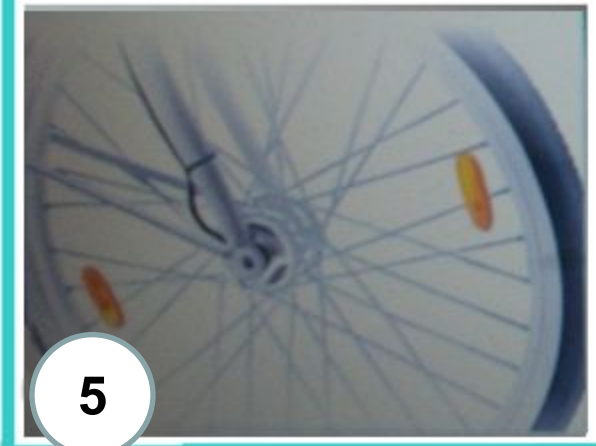

5 Задняя подвеска

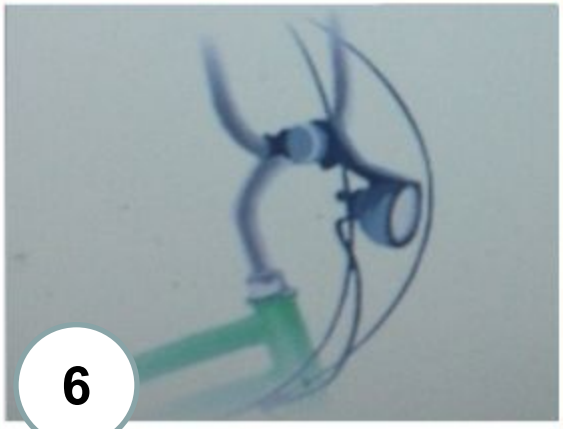

6 Катафоты

Вопрос № 13.

ВОПРОС № 13

КТО СОБЛЮДАЕТ ПРАВИЛА ДОРОЖНОГО ДВИЖЕНИЯ?

00:30

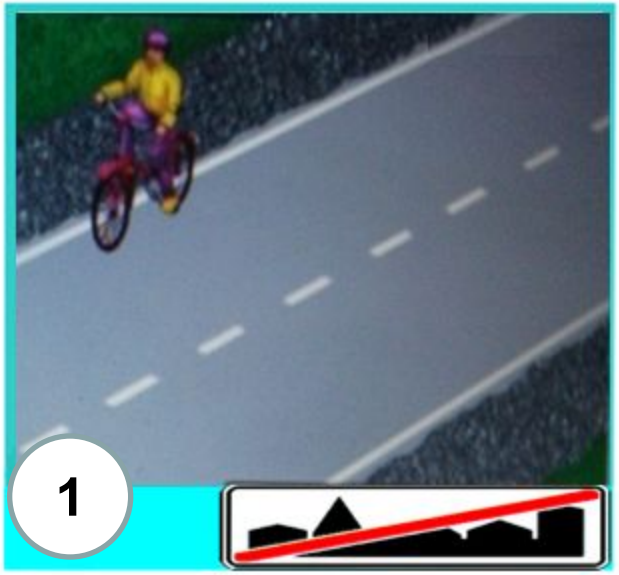

1

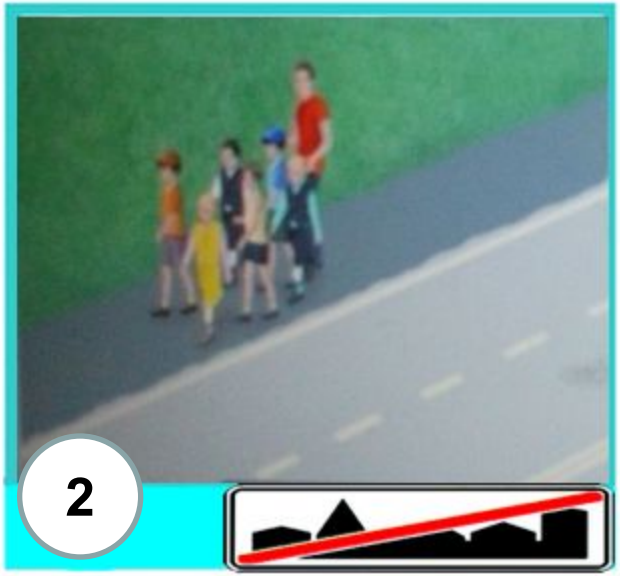

2

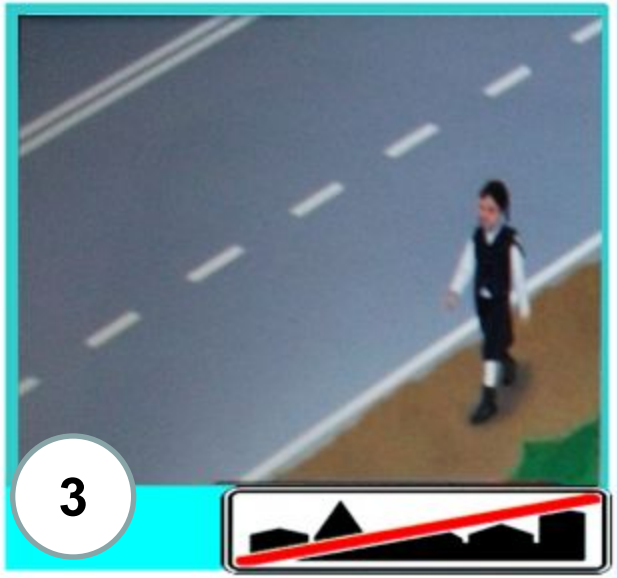

3

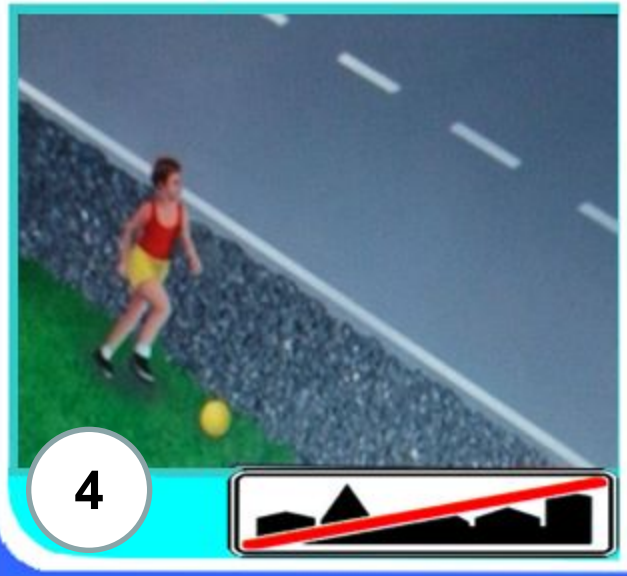

4

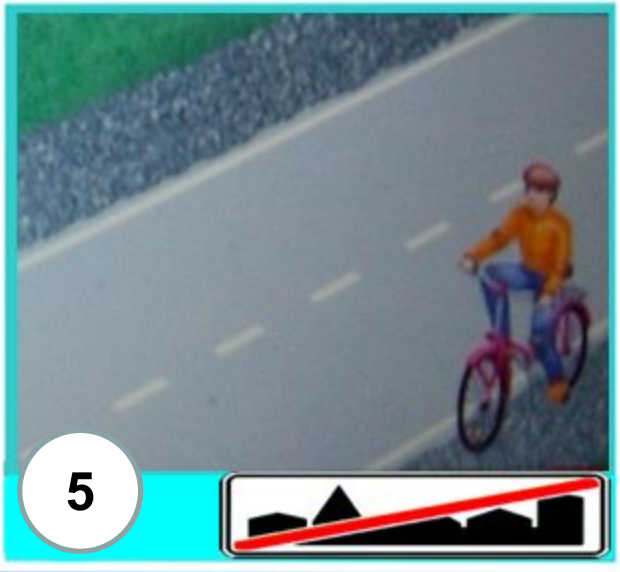

5

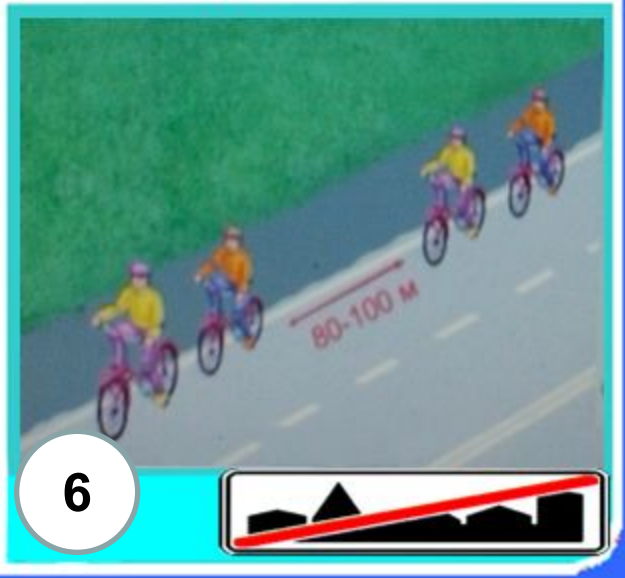

6

Вопрос № 14.

ВОПРОС № 14

КТО НАРУШАЕТ ПРАВИЛА ДОРОЖНОГО ДВИЖЕНИЯ В ДАННОЙ СИТУАЦИИ ?

00:15

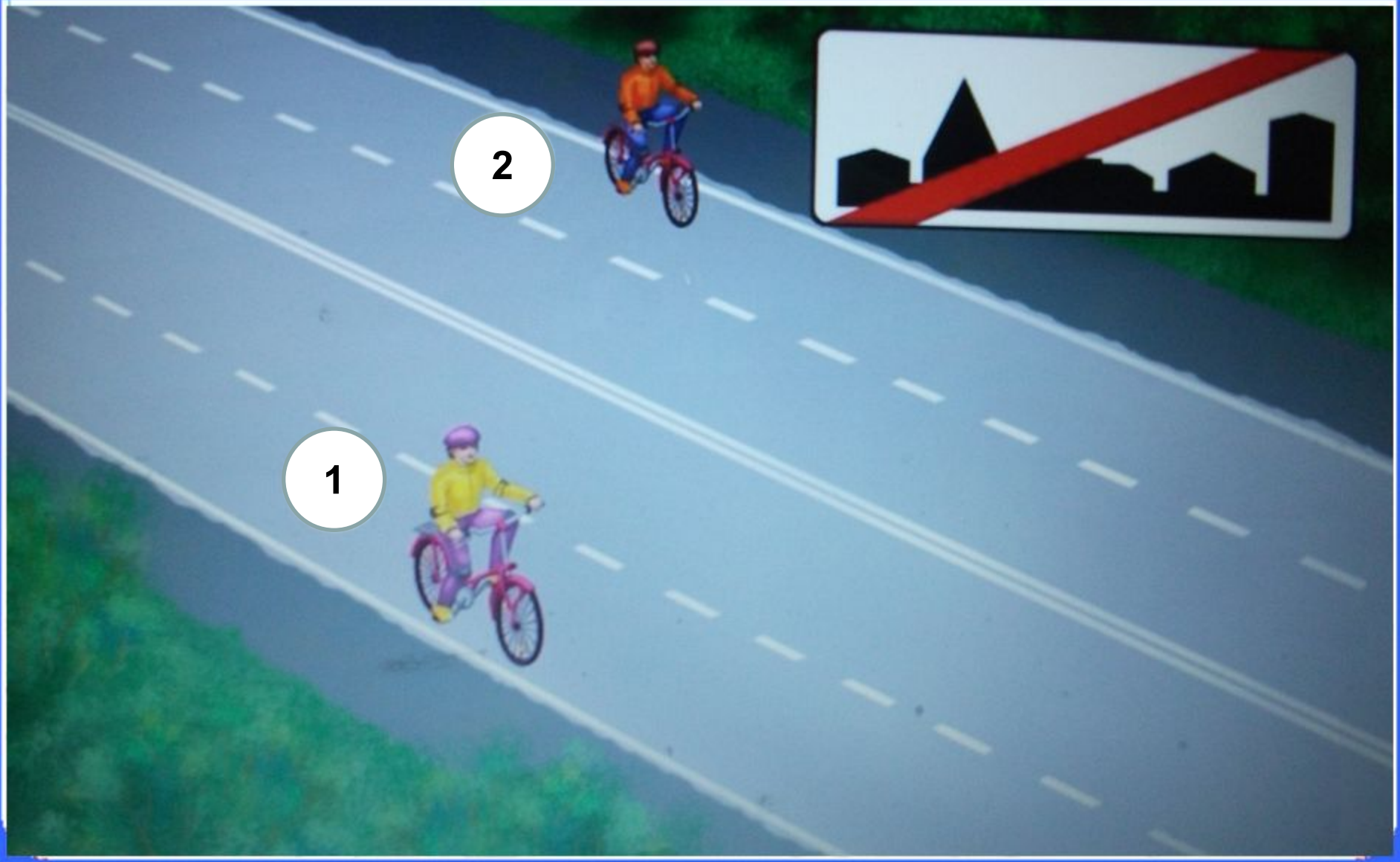

Вопрос № 15.

ВОПРОС № 15

КТО ИЗ УЧАСТНИКОВ ДОРОЖНОГО ДВИЖЕНИЯ СОБЛЮДАЕТ ПРАВИЛА?

00:30

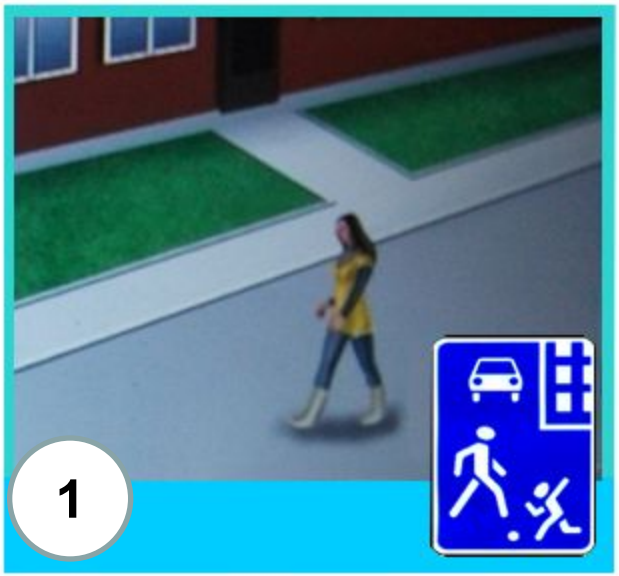

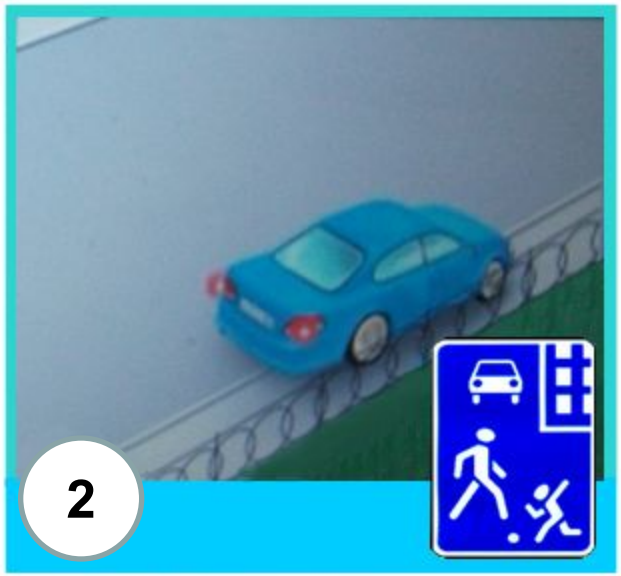

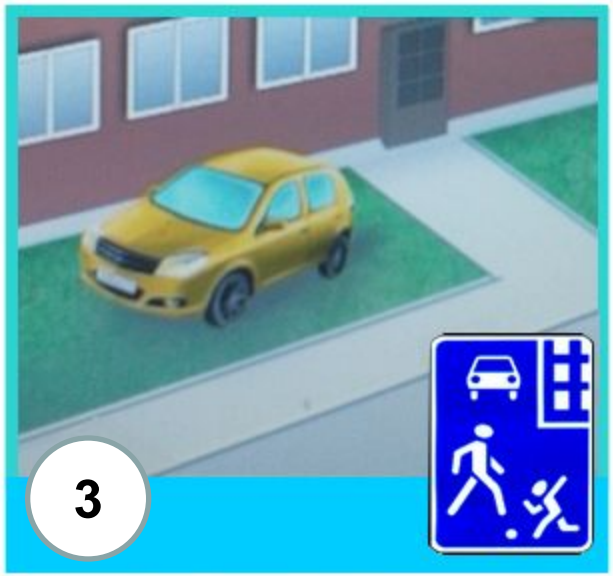

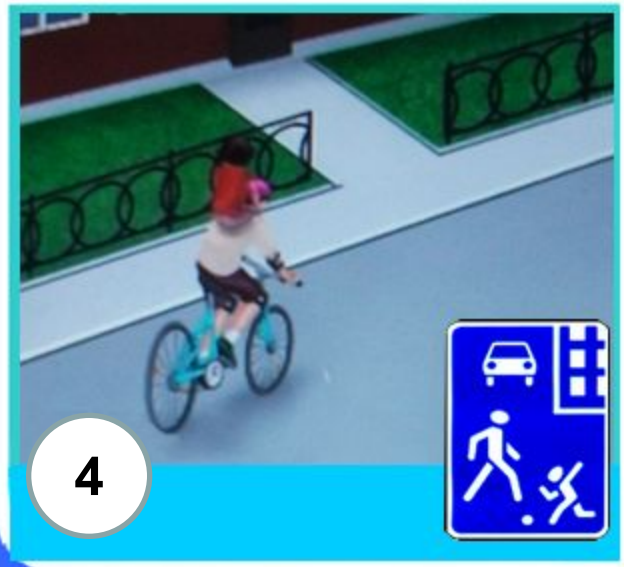

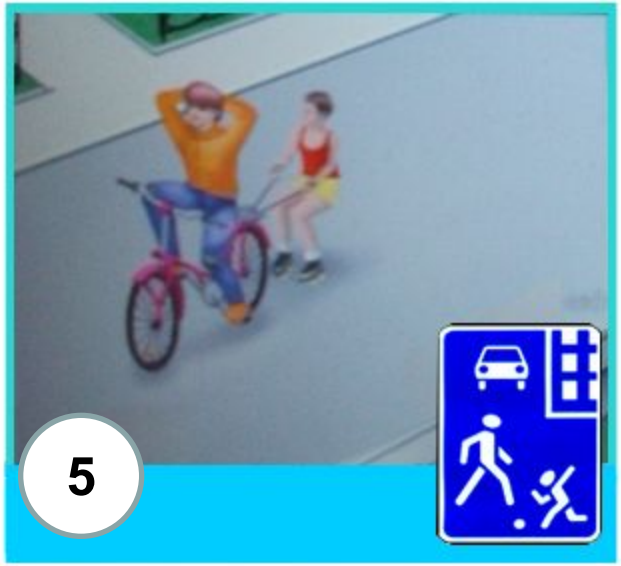

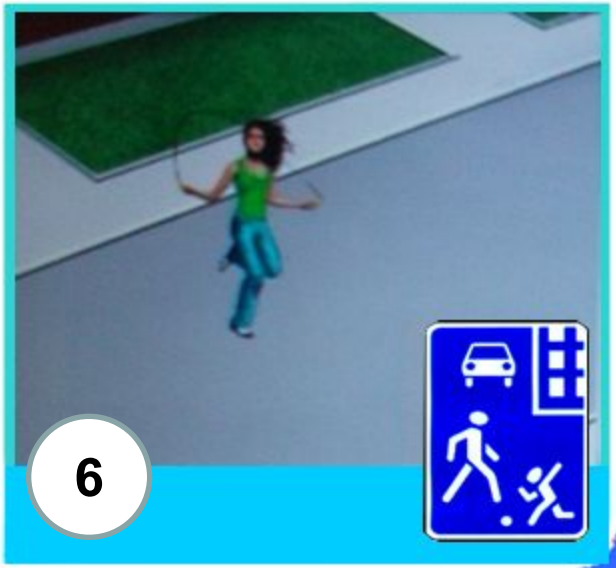

Вопрос № 16.

ВОПРОС № 16

СОБЛЮДАЕТ ЛИ ВЕЛОСИПЕДИСТ ПРАВИЛА ДОРОЖНОГО ДВИЖЕНИЯ В ДАННОЙ СИТУАЦИИ ?

00:15

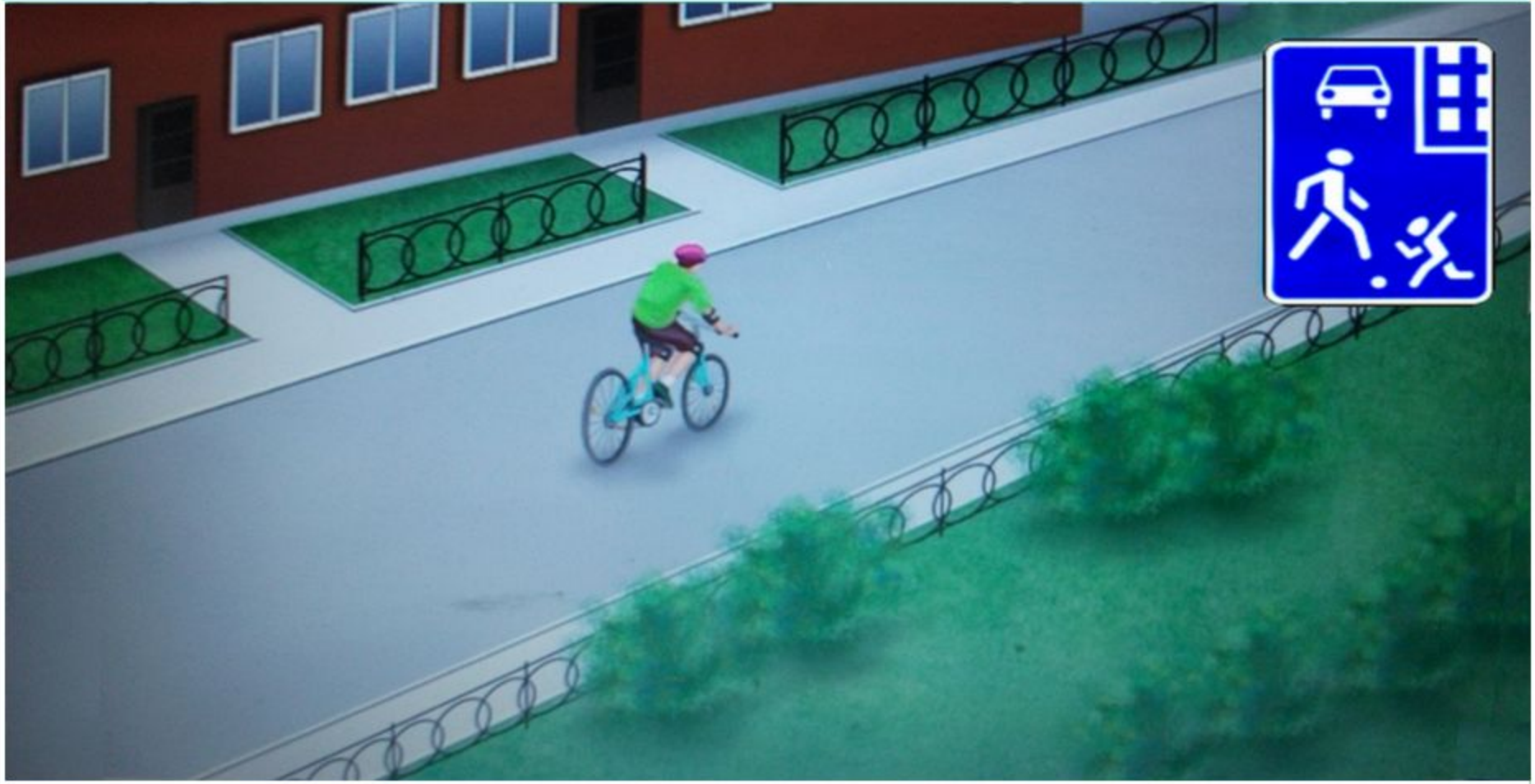

Варианты ответа :

1). Да 2). Нет

Вопрос № 17.

ВОПРОС № 17

УКАЖИТЕ МЕСТА, ГДЕ ПЕШЕХОДУ РАЗРЕШАЕТСЯ ПЕРЕХОДИТЬ ПРОЕЗЖУЮ ЧАСТЬ?

00:30

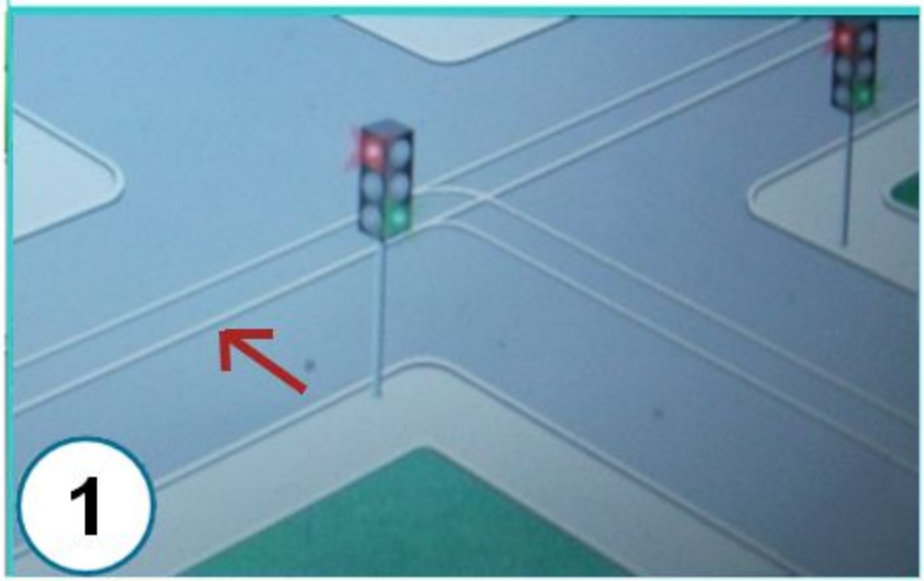

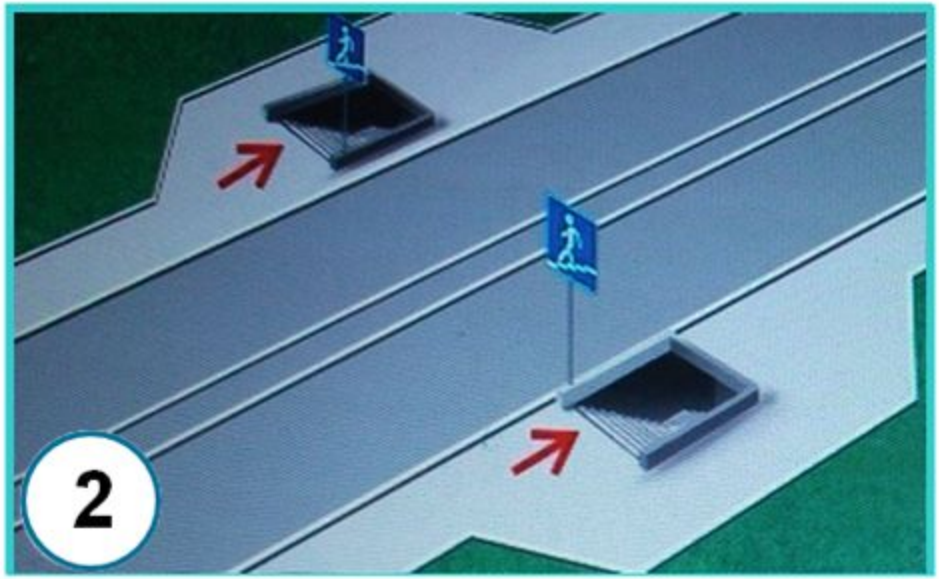

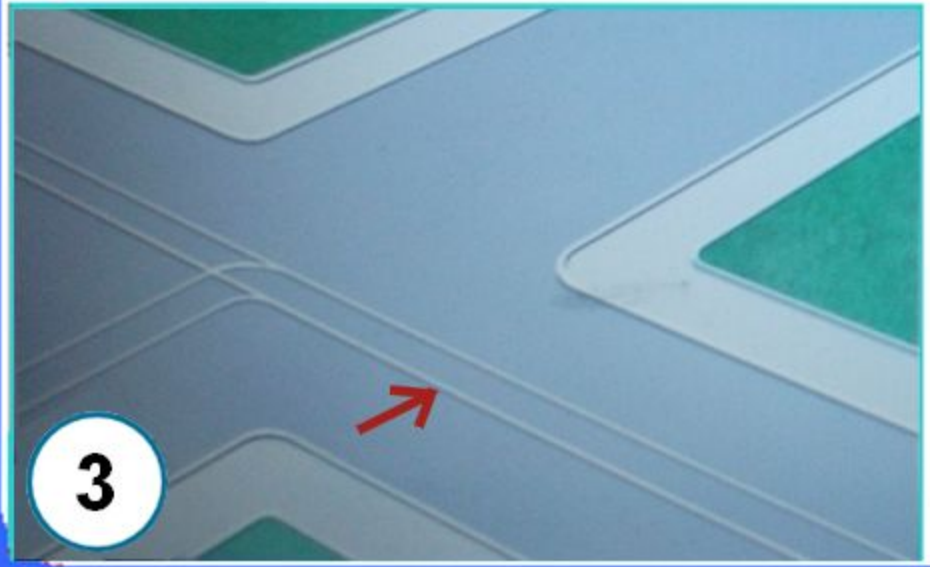

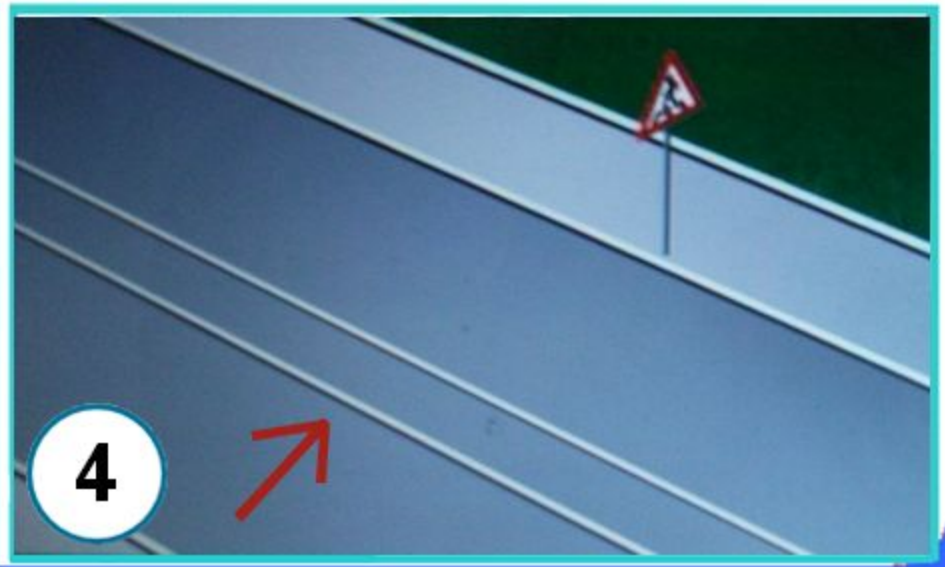

Вопрос № 18.

ВОПРОС № 18

ГДЕ ДОЛЖЕН ОСТАНОВИТЬСЯ ПЕШЕХОД, ЕСЛИ ОН НЕ УСПЕЛ ПЕРЕЙТИ ЧЕРЕЗ ДОРОГУ?

00:15

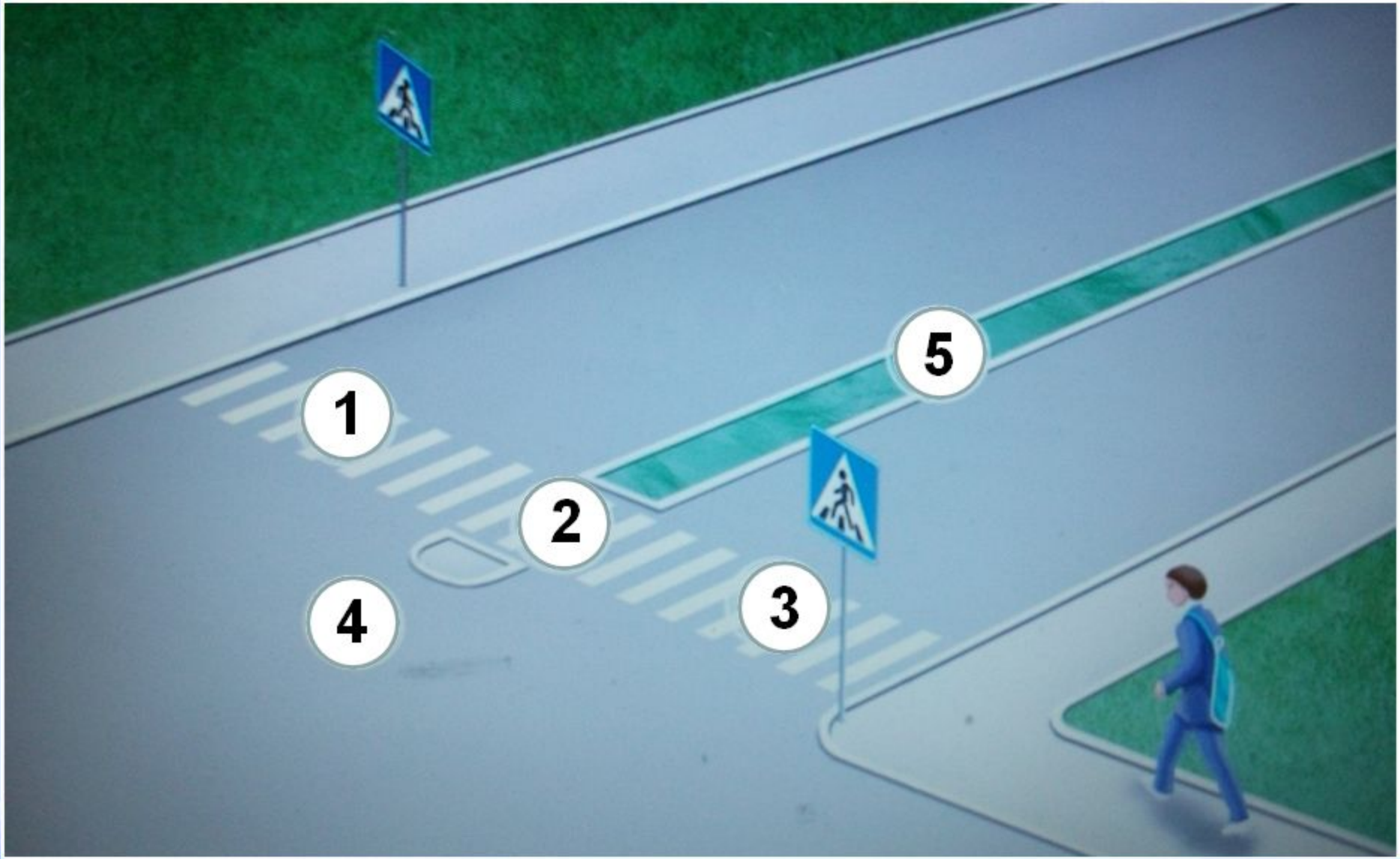

Вопрос № 19.

ВОПРОС № 19

УКАЖИТЕ ДОРОЖНЫЕ ЗНАКИ У КОТОРЫХ ГРУППЫ ПРИНАДЛЕЖНОСТИ ОБОЗНАЧЕНЫ ВЕРНО.

00:30

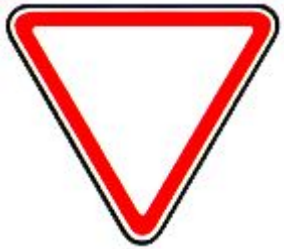

1 Знаки приоритета

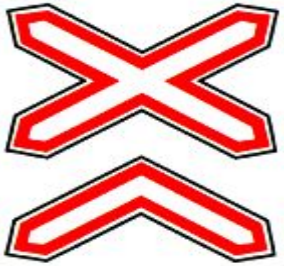

2 Предупреждающие знаки

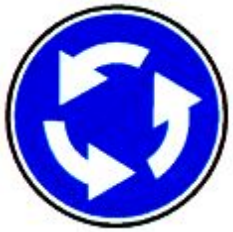

3 Информационные знаки

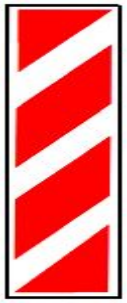

4 Знаки дополнительной информации

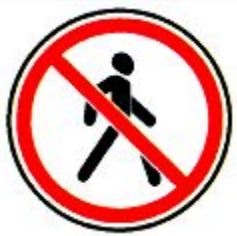

5 Запрещающие знаки

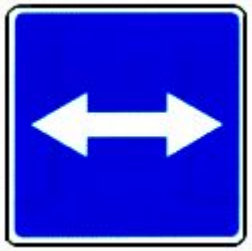

6 Предписывающие знаки

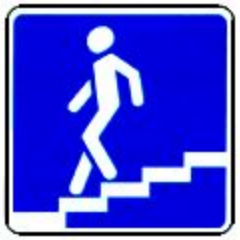

7 Знаки особых предписаний

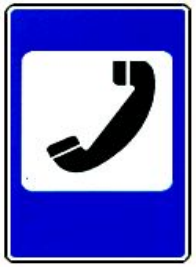

8 Знаки сервиса

Вопрос № 20.

ВОПРОС № 20

ВЫБЕРИТЕ ТЕ ДОРОЖНЫЕ ЗНАКИ, КОТОРЫЕ ОТНОСЯТСЯ К ГРУППЕ ПРЕДУПРЕЖДАЮЩИХ.

00:30

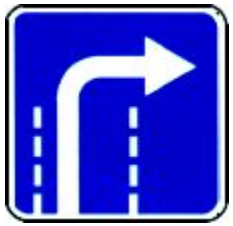

1

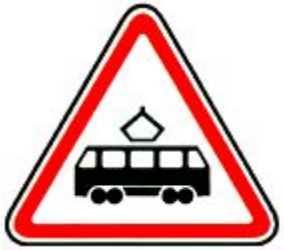

2

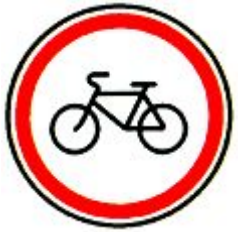

3

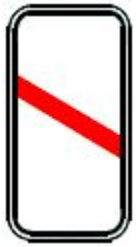

4

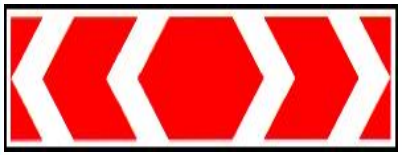

5

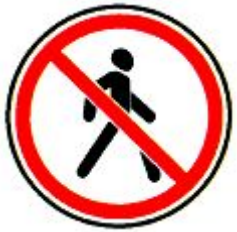

6

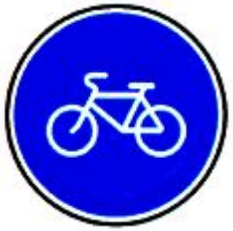

7

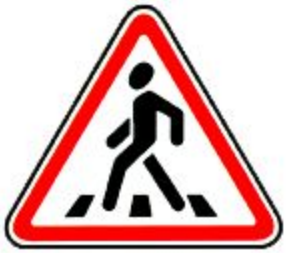

8

Конец задания

Ответы

1. 2
2. 1
3. 1
4. 3
5. 3, 2, 1
6. 3
7. 1
8. 3
9. 2 / 4
10. 2 / 4
11. 1 / 3 / 5
12. 1 / 2 / 4
13. 1 / 3 / 6
14. 2
15. 1 / 6
16. 1
17. 1 / 2 / 3
18. 2
19. 1 / 2 / 4 / 5 / 8
20. 2 / 4 / 5 / 8