4 саны және цифры

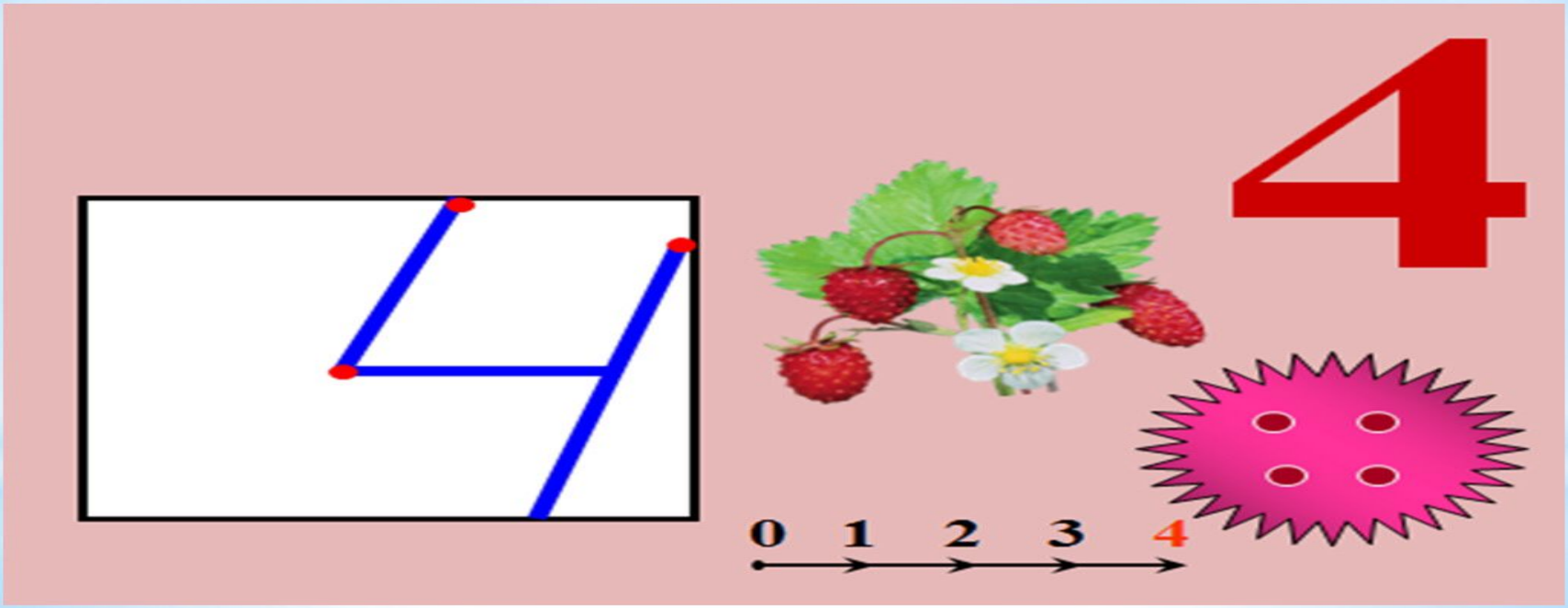

Орындаған:Кенжетай Дана

Тобы:БМ-42ҚБ

Сабақтың мақсаты:

- 4 саны нені білдіретінін түсінесің;
- 4 санын қалай алуға болатынын білесің;
- 4 цифрын жазып үйренесің.

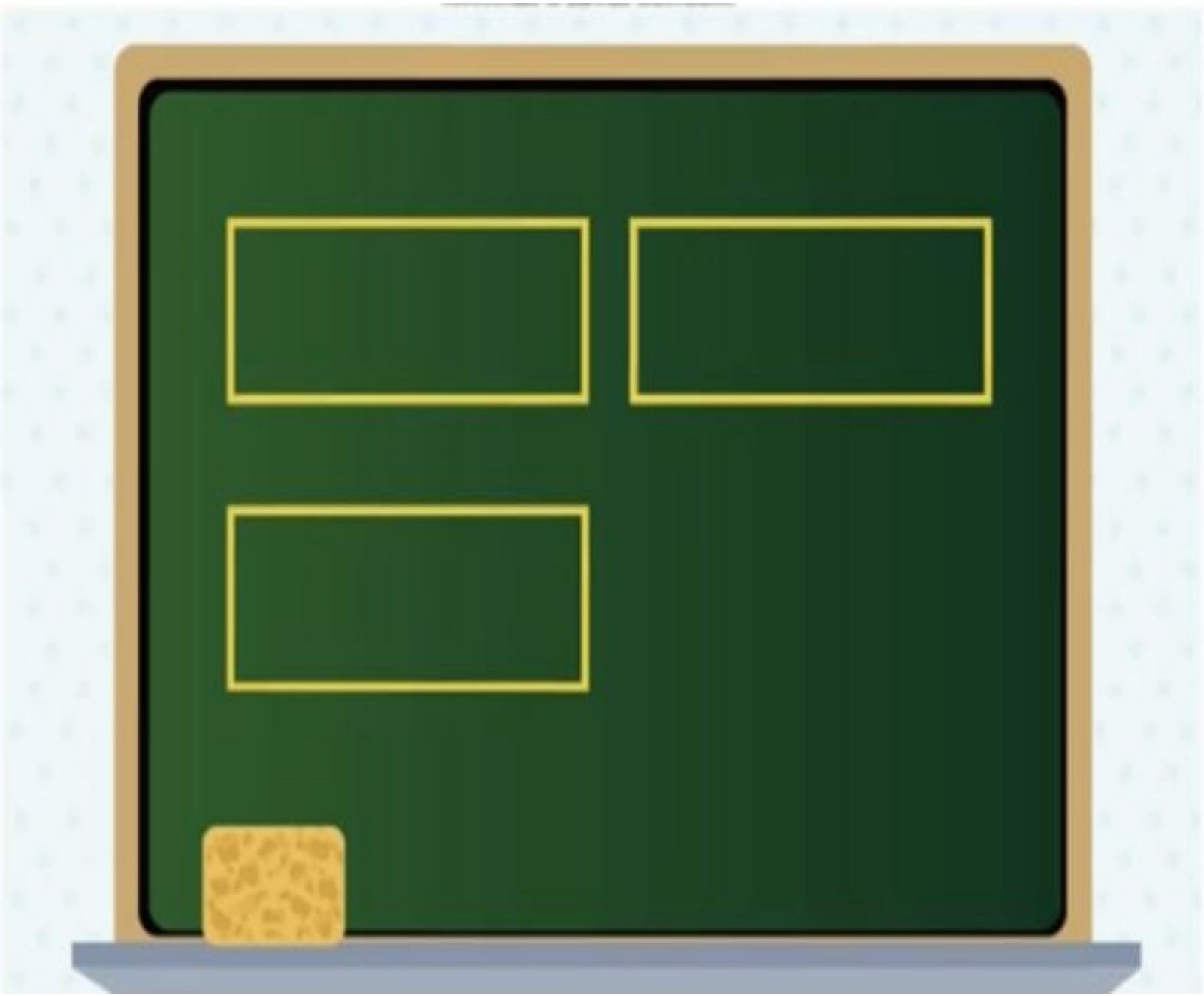

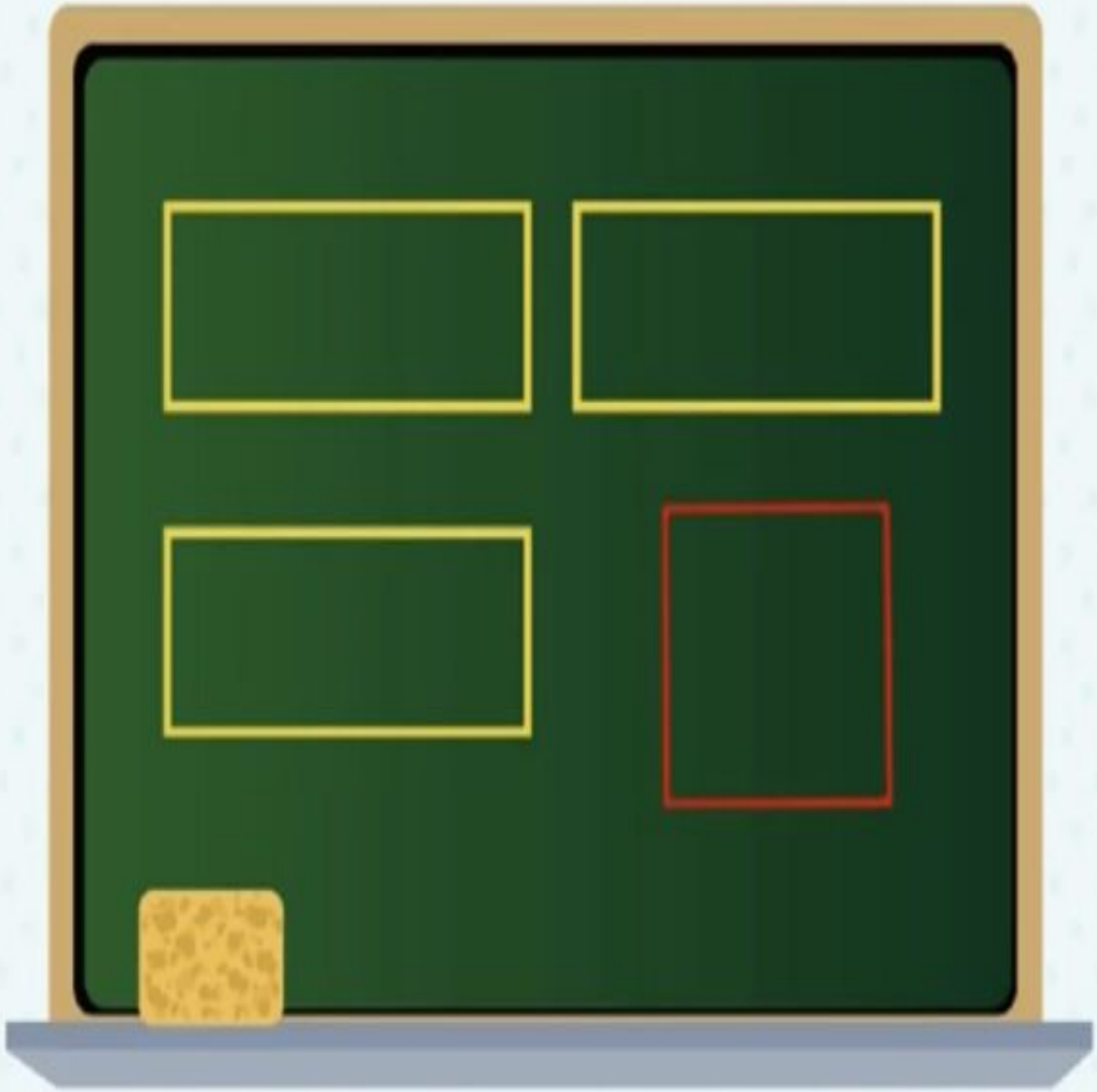

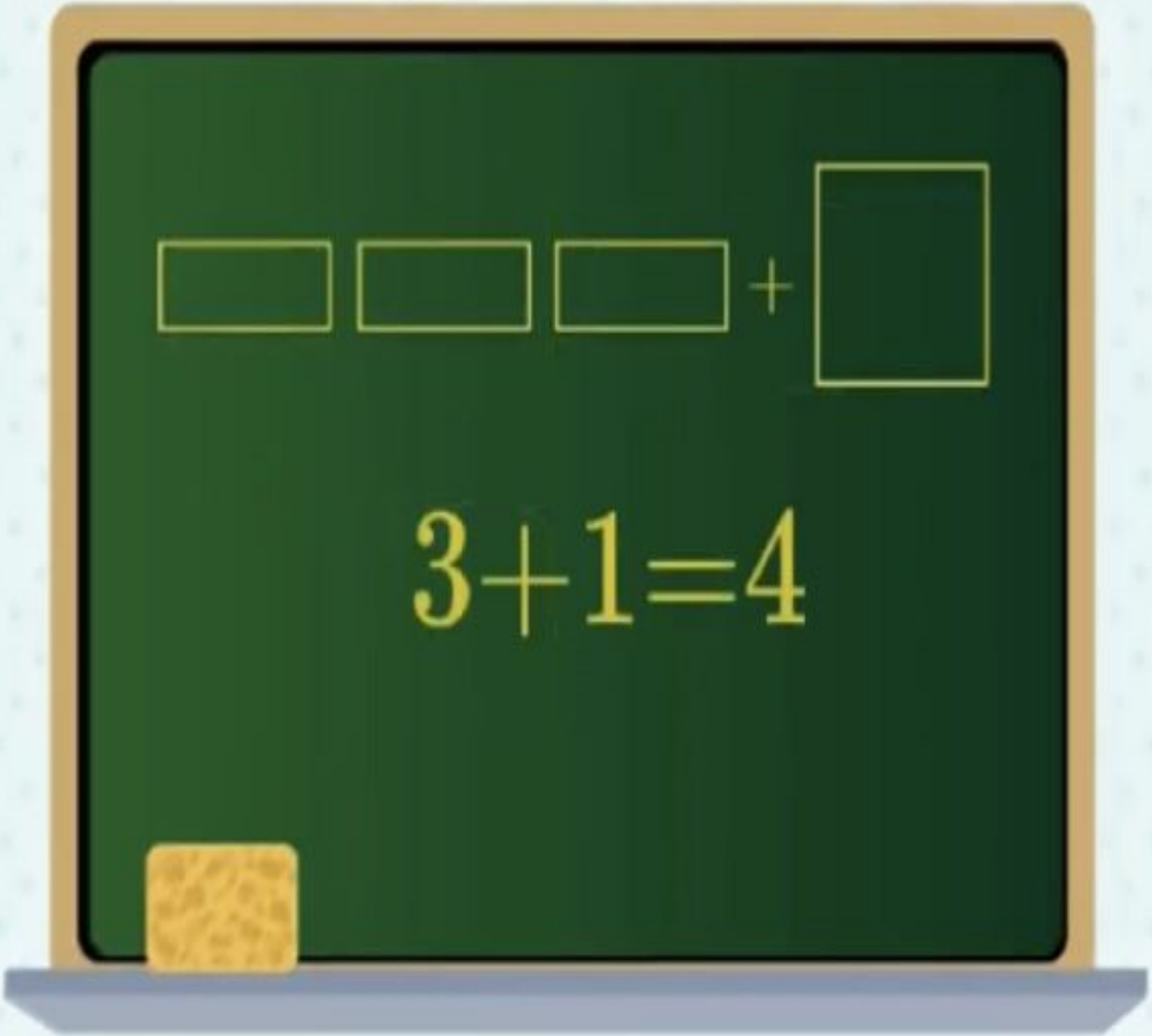
3+1=4

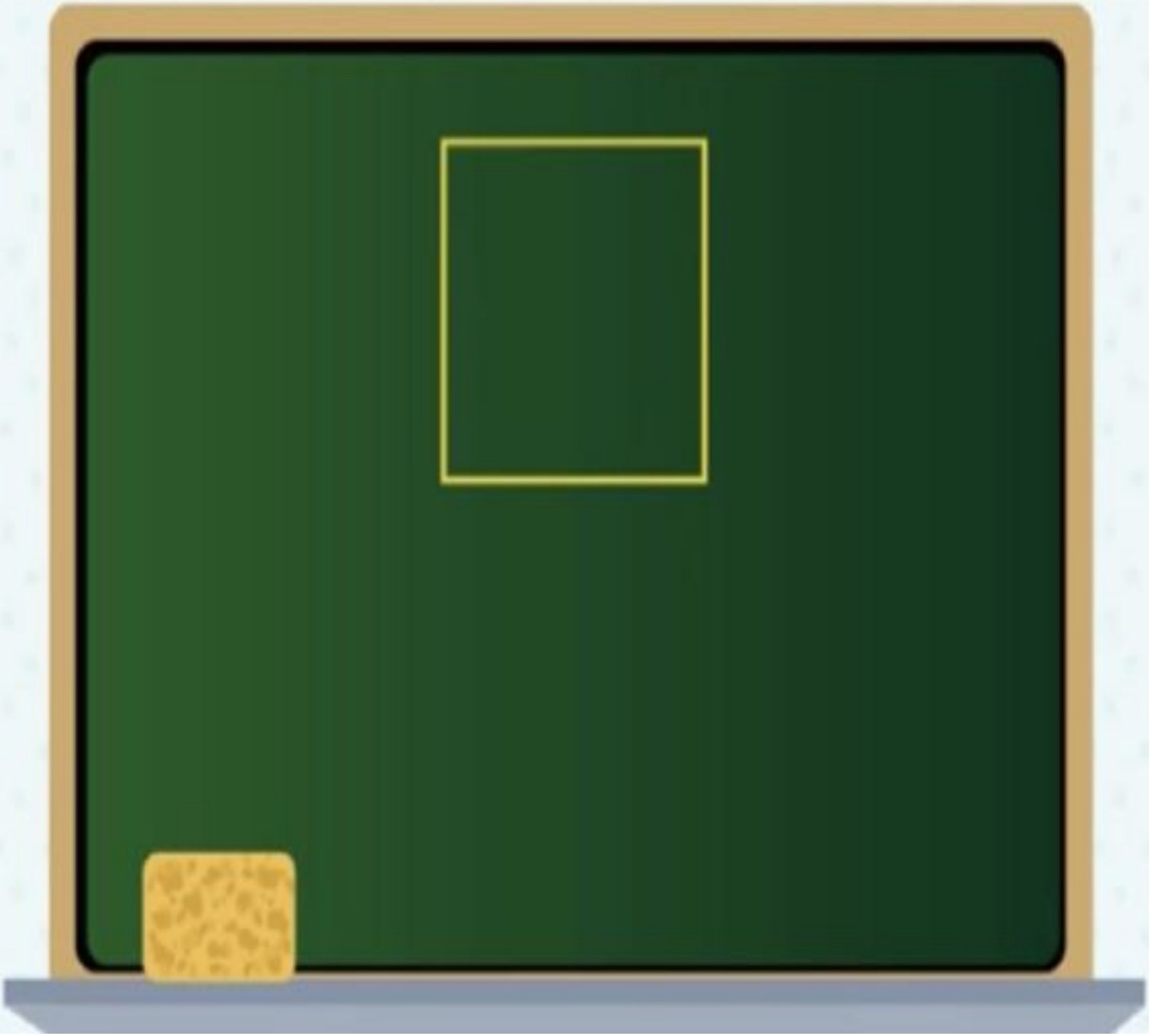

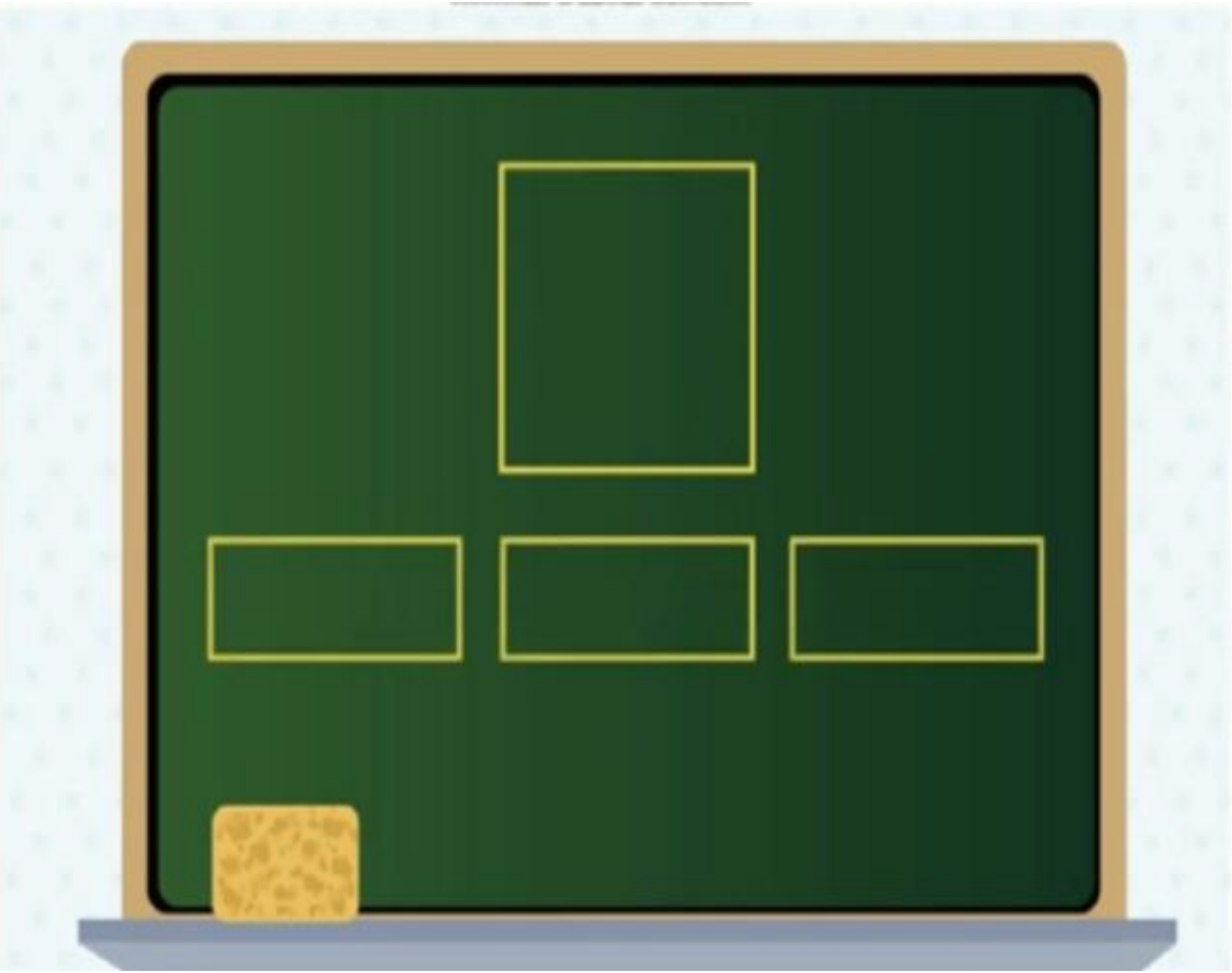

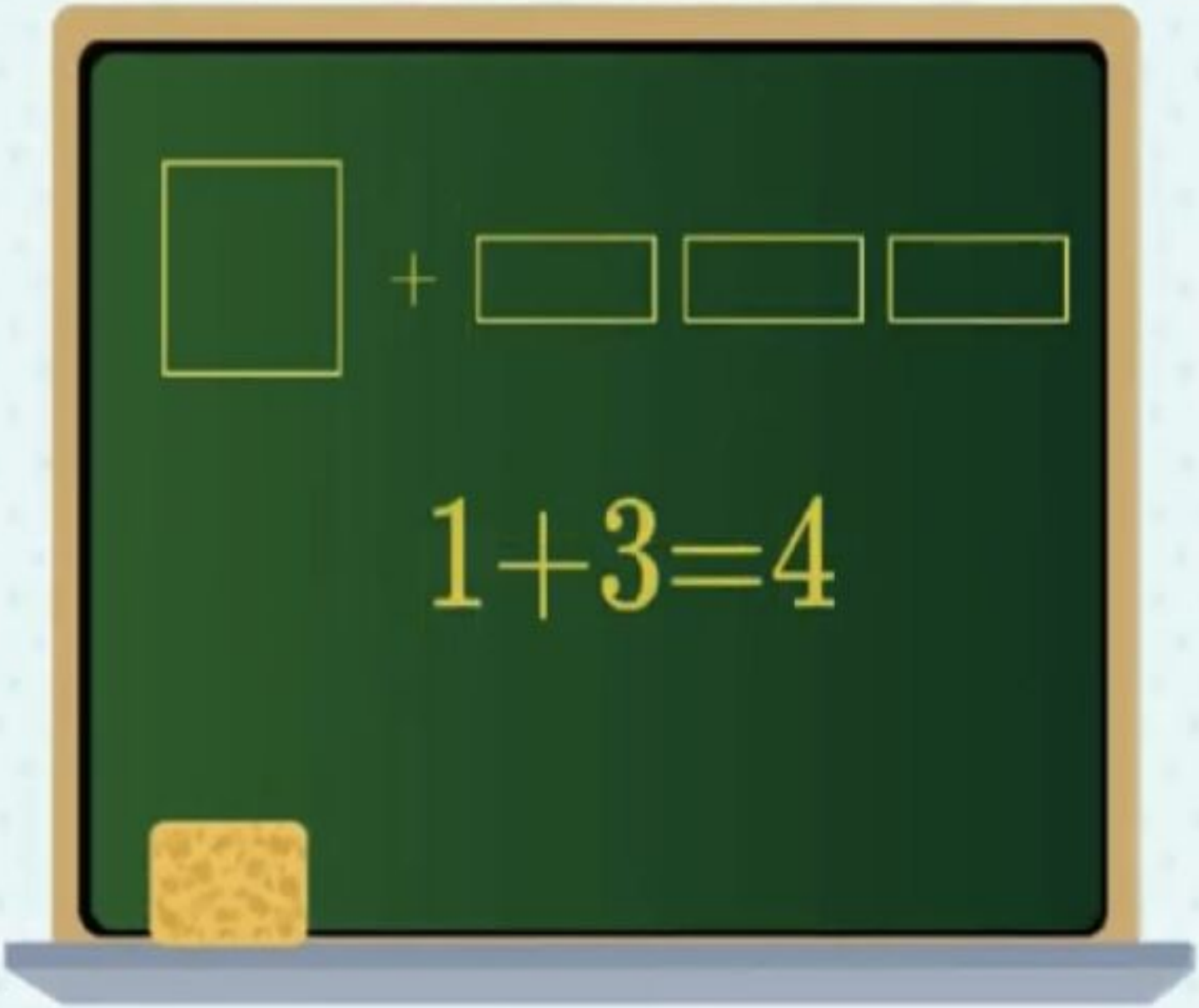
1+3=4

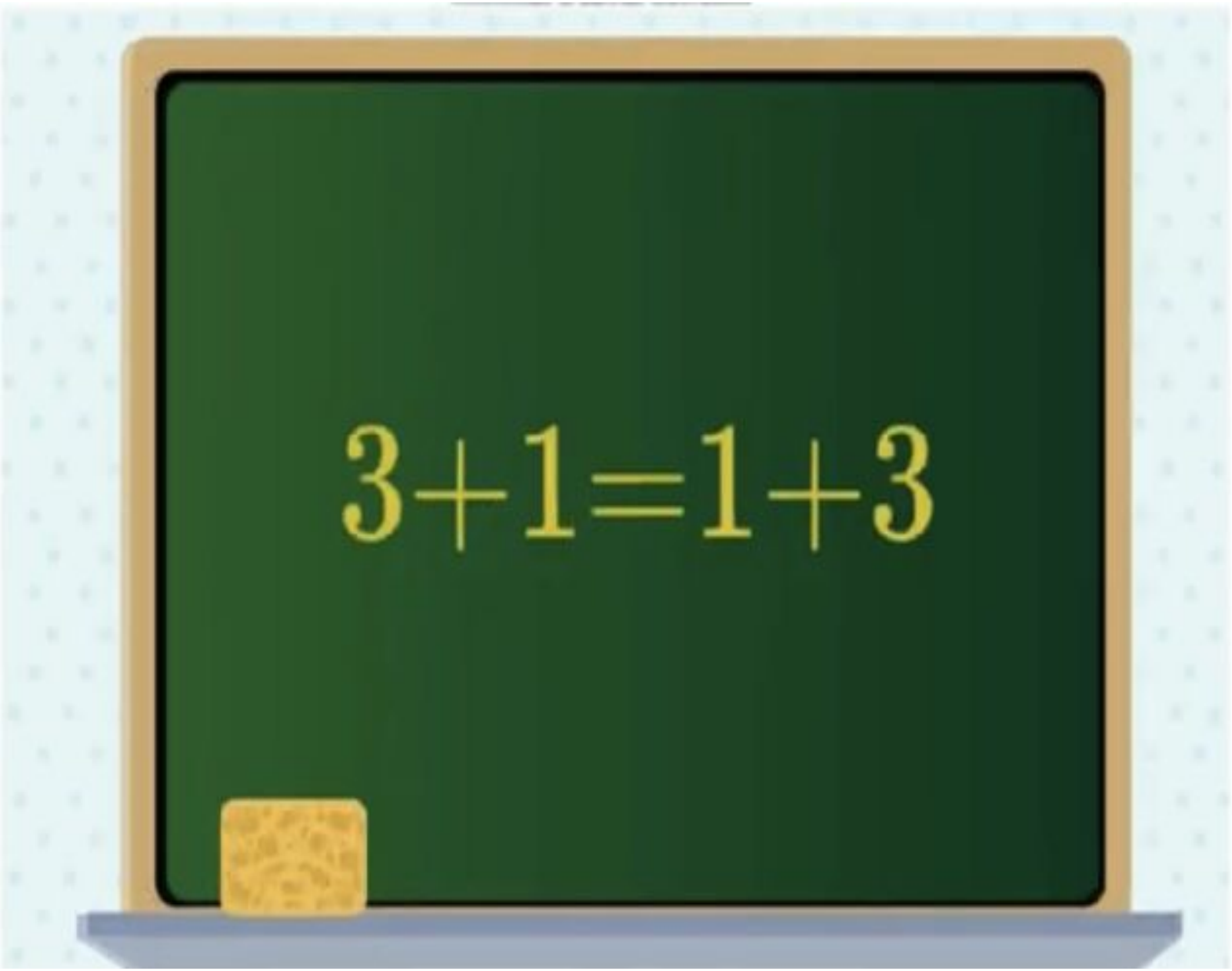
3+1=1+3

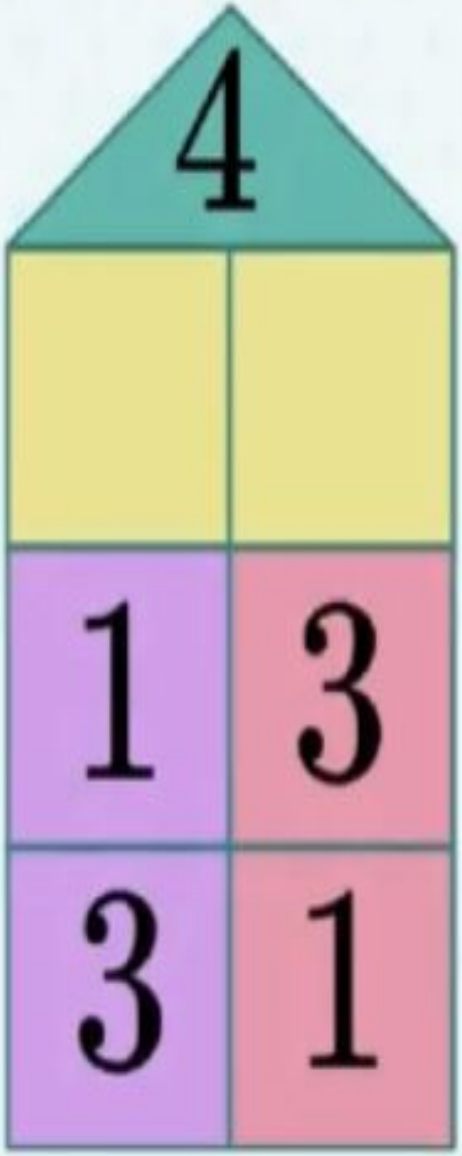
4
1
3
3
1

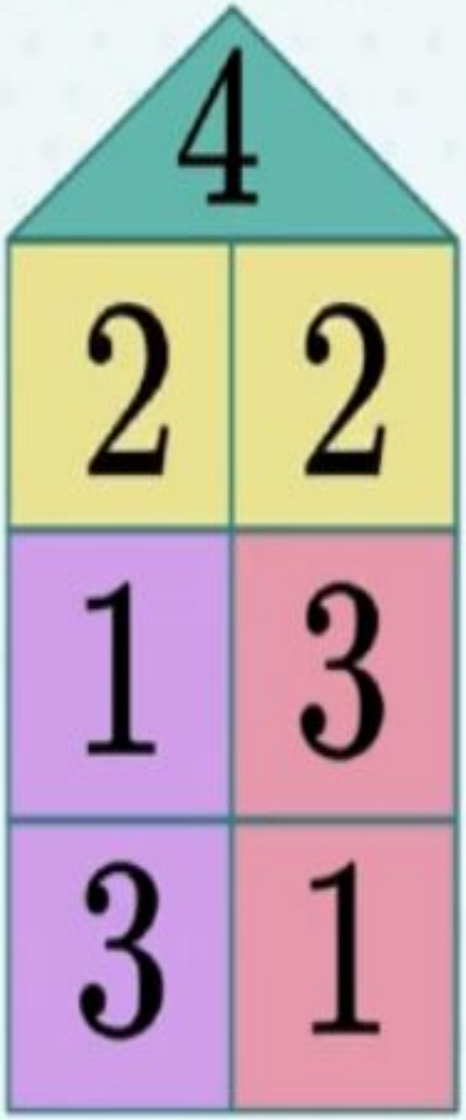
4
2 2
1 3
3 1

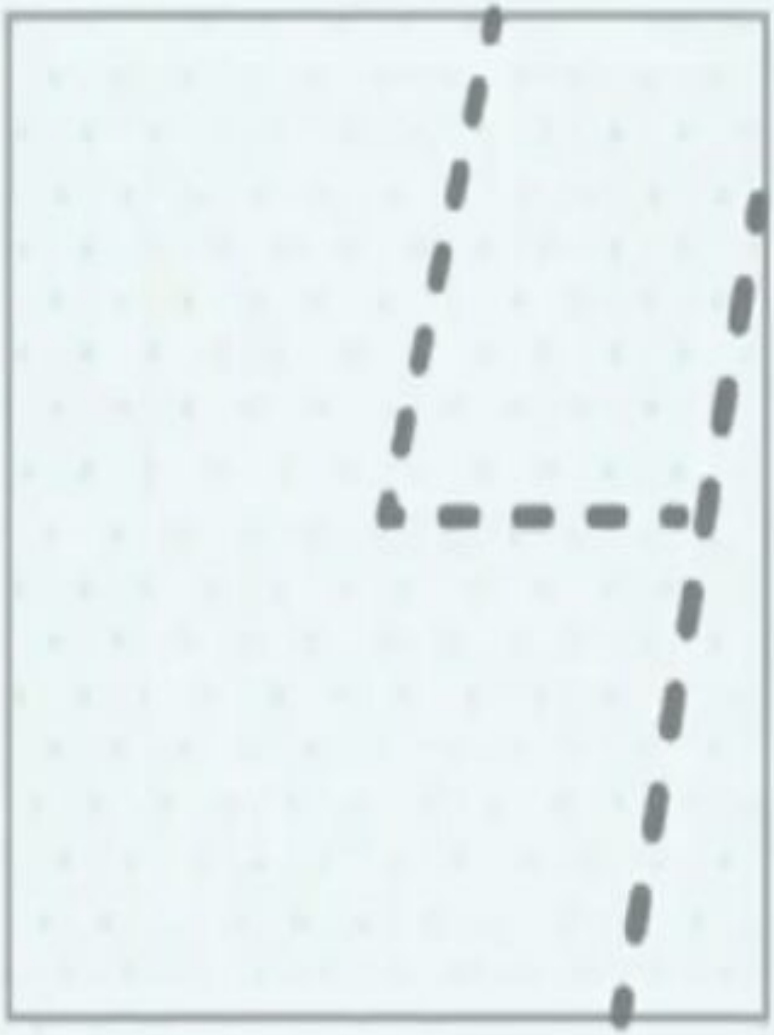

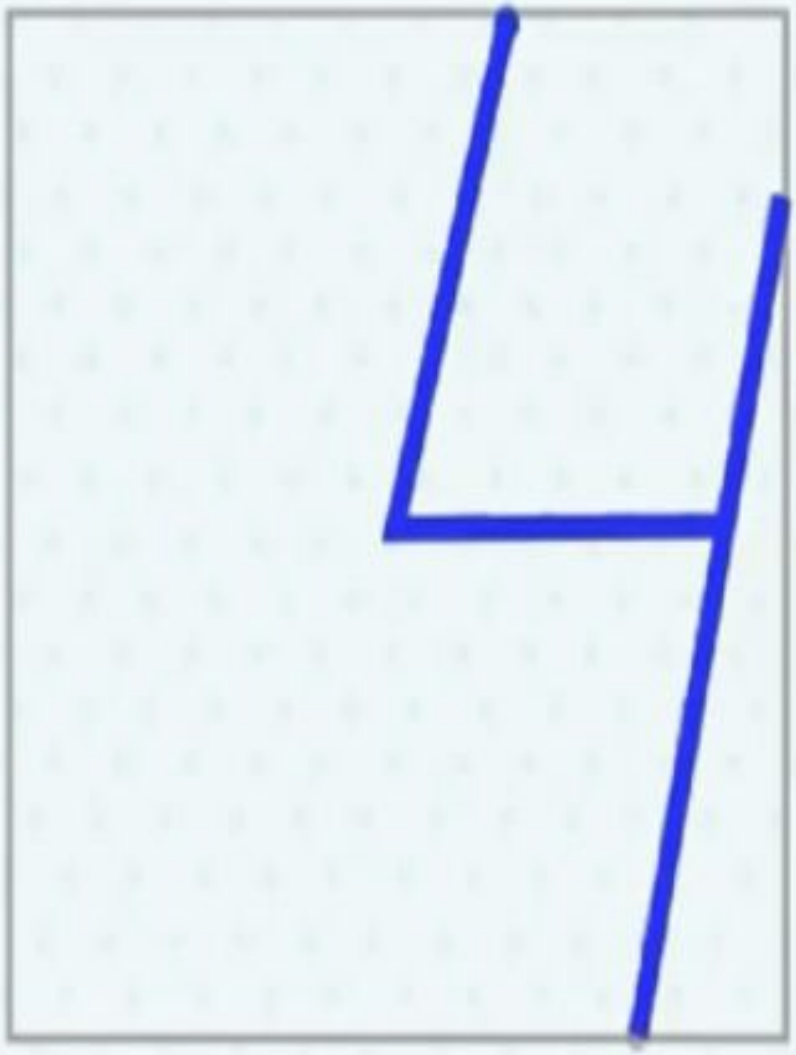

Тура және кері санау

1 2 3 4

4 3 2 1

4 саны және цифры

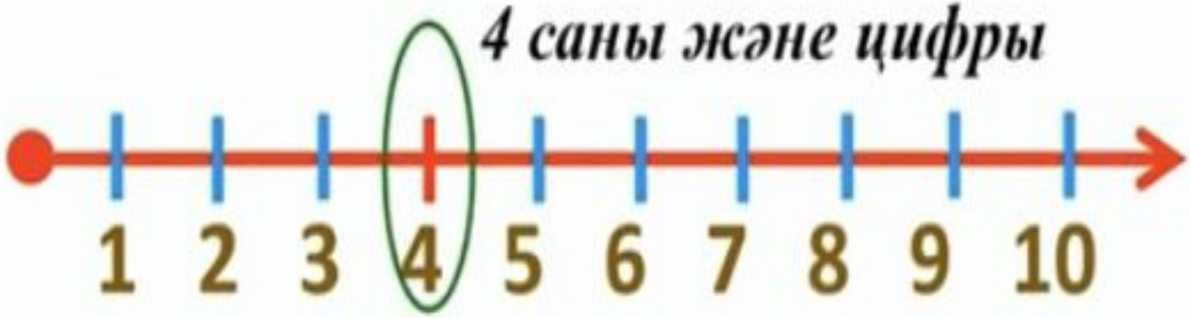

Төрт саны сандық сәуледе үш санынан кейін тұрады.

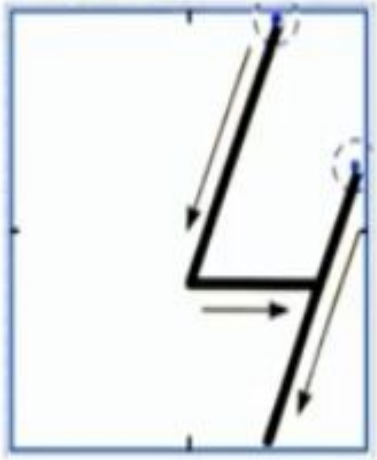

Қай үй жануарларының 4 аягы бар? Айтып бер.

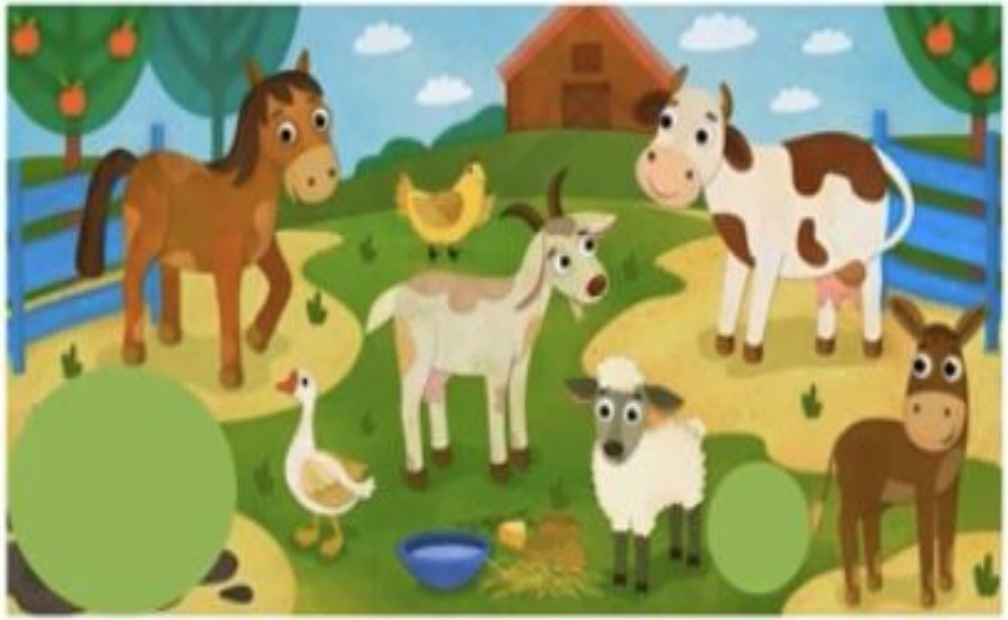

Қай үй жануарларының 4 аягы бар? Айтып бер.

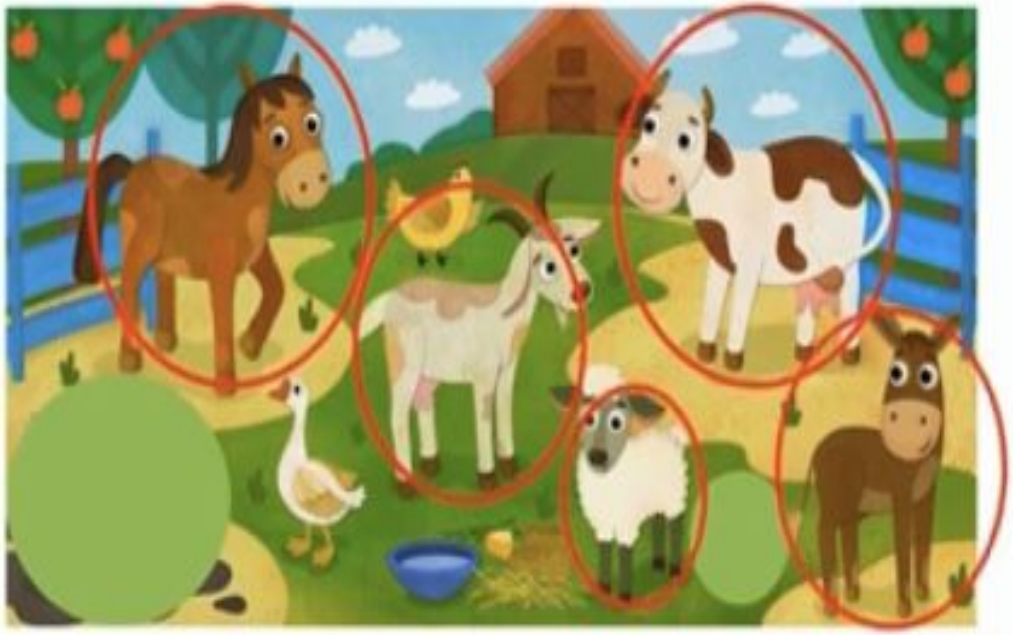

Қандай сандар түсіп қалған?

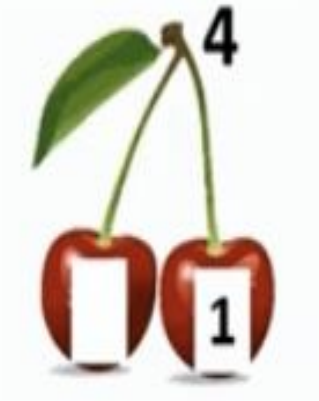

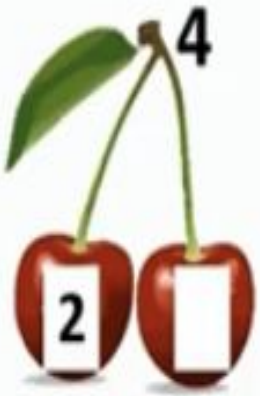

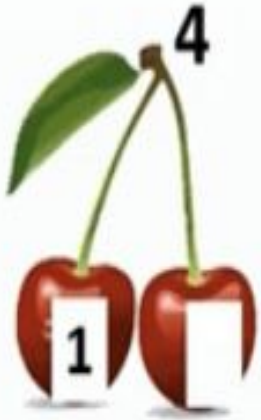

Қандай сандар түсіп қалған?

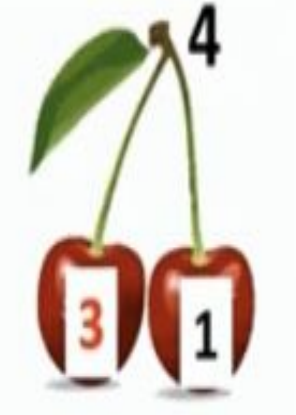

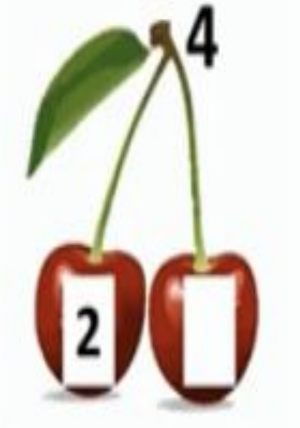

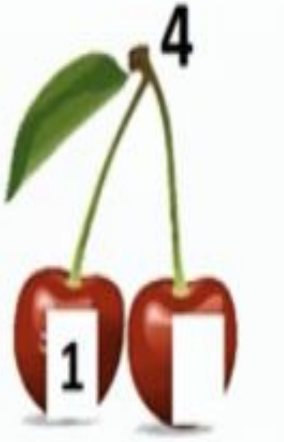

Қандай сандар түсіп қалған?

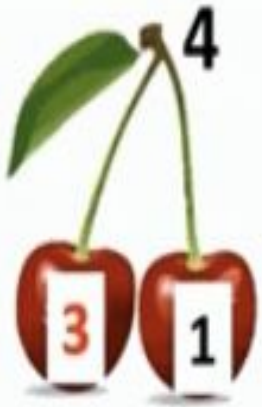

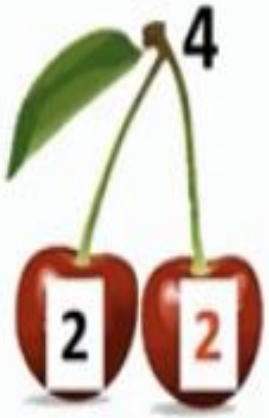

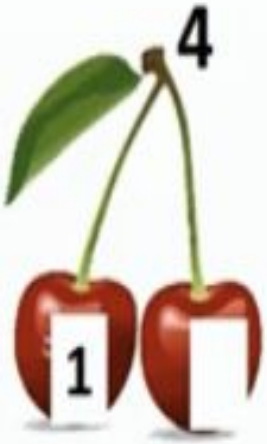

Қандай сандар түсіп қалған?

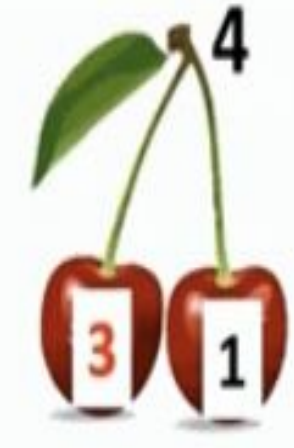

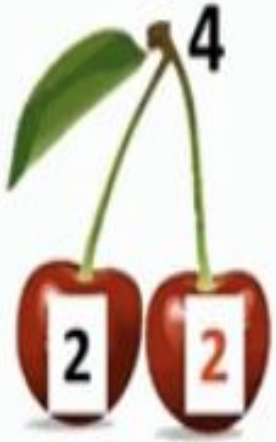

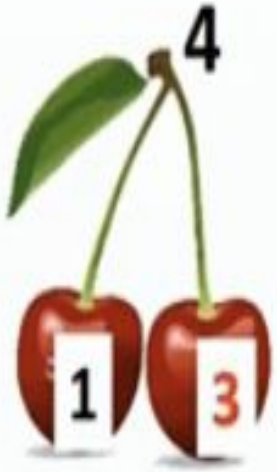

Сергіту сәті

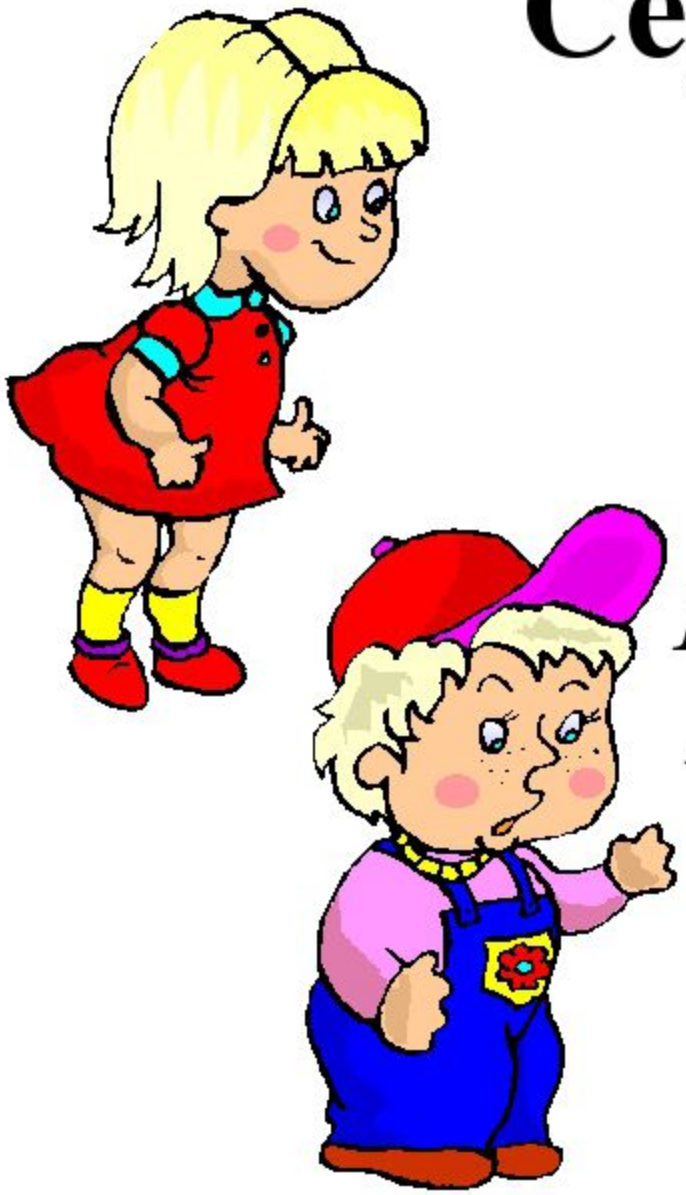

Қолды белге қояйық,
Басты оңға бұрайық.
Басты солға бұрайық.
Бір отырып, бір тұрып,
Бір отырып,бір тұрып,
Біз демалып қалайық.

Сандарды салыстыр.

4 * 1 2 * 4

3 * 4 4 * 4

Сандарды салыстыр.

4 > 1 2 < 4

3 < 4 4 = 4

Түсіп қалған сандарды ата.

1	2	3	
4		2	
	2		4
	3		1

Түсіп қалған сандарды ата.

1	2	3	4
4	3	2	1
1	2	3	4
4	3	2	1

Есепте.

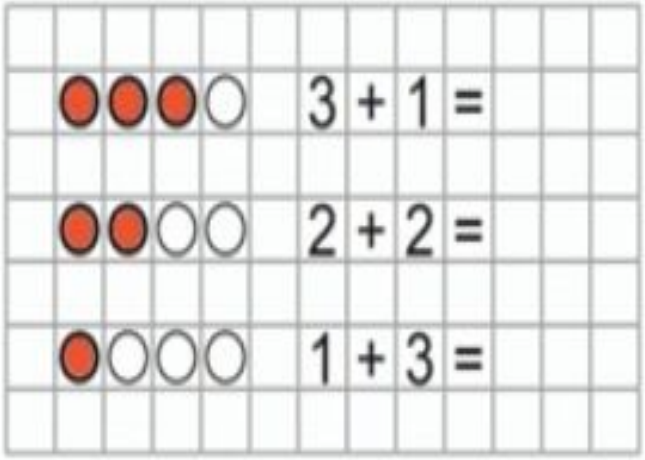

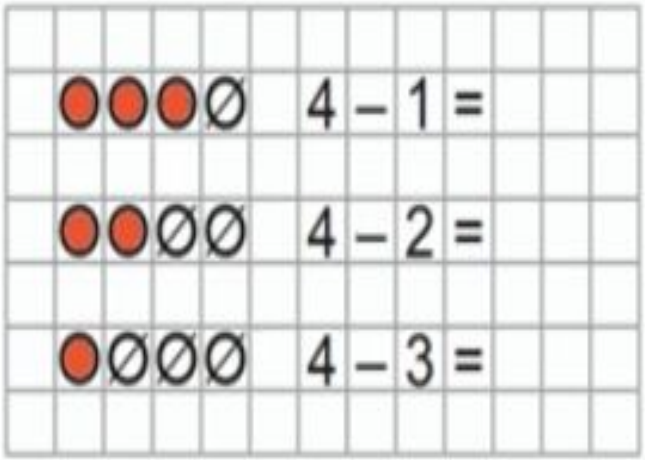

Есепте.

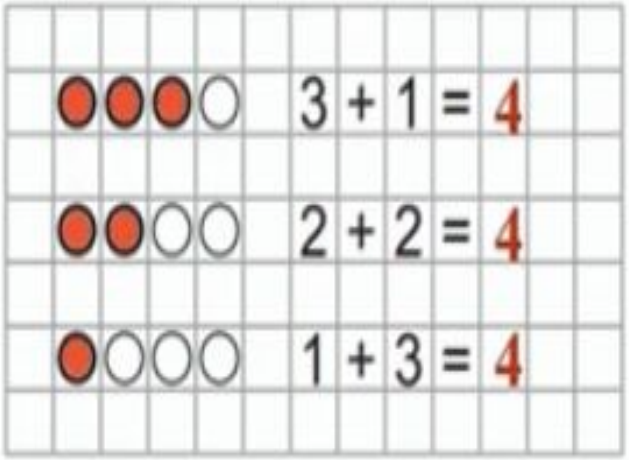

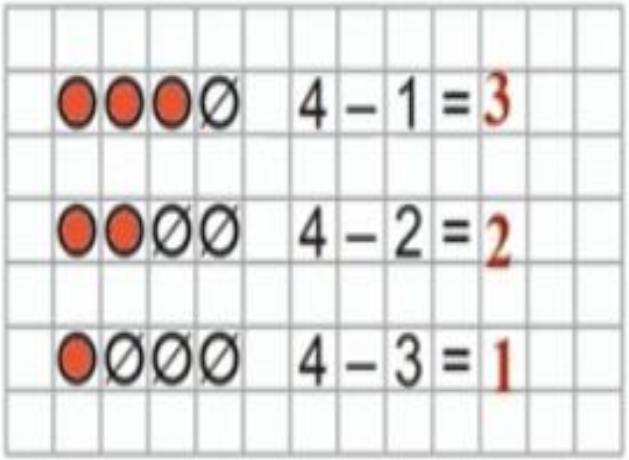

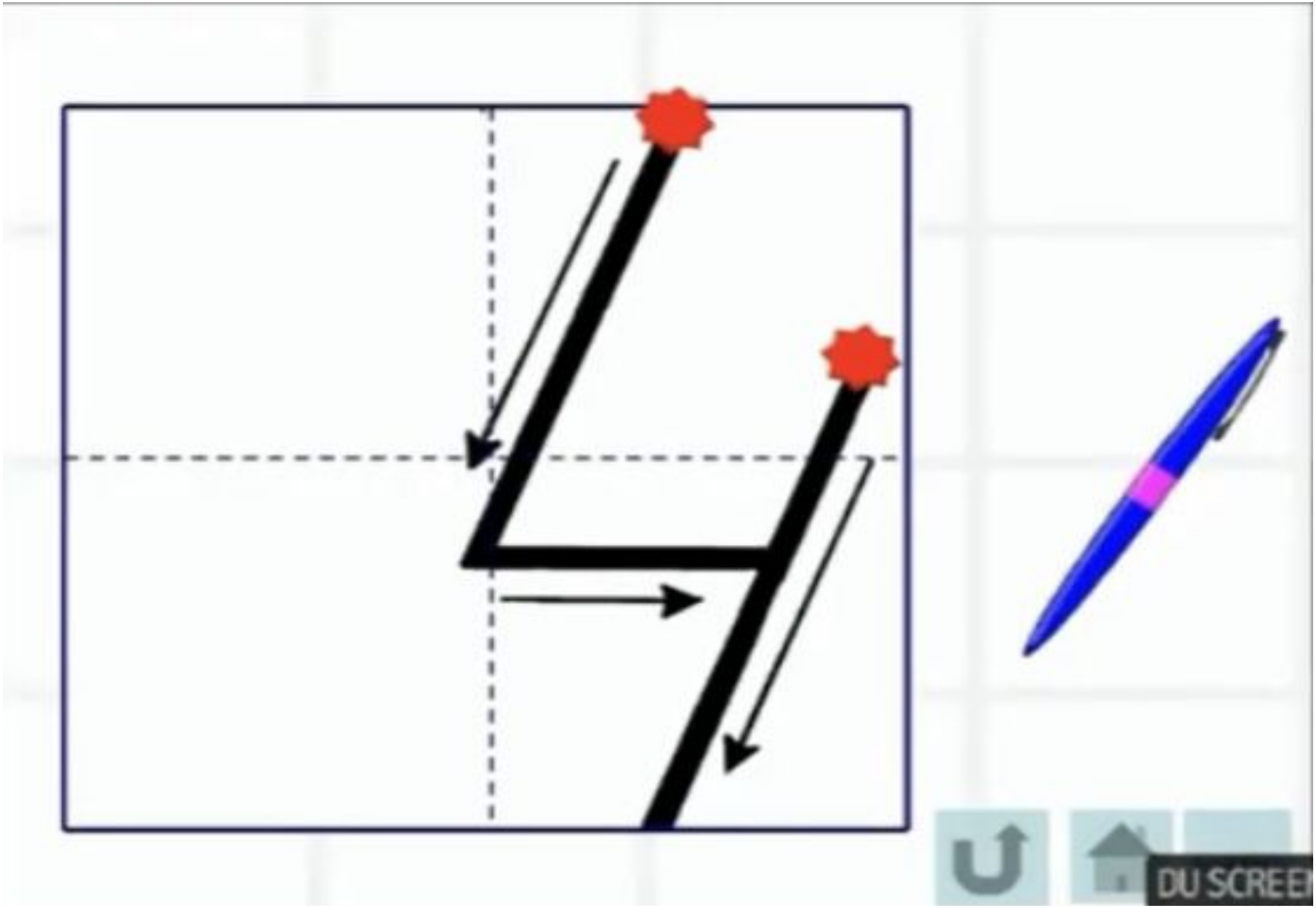
DU SCREEN