ГЕОМЕТРИЯ

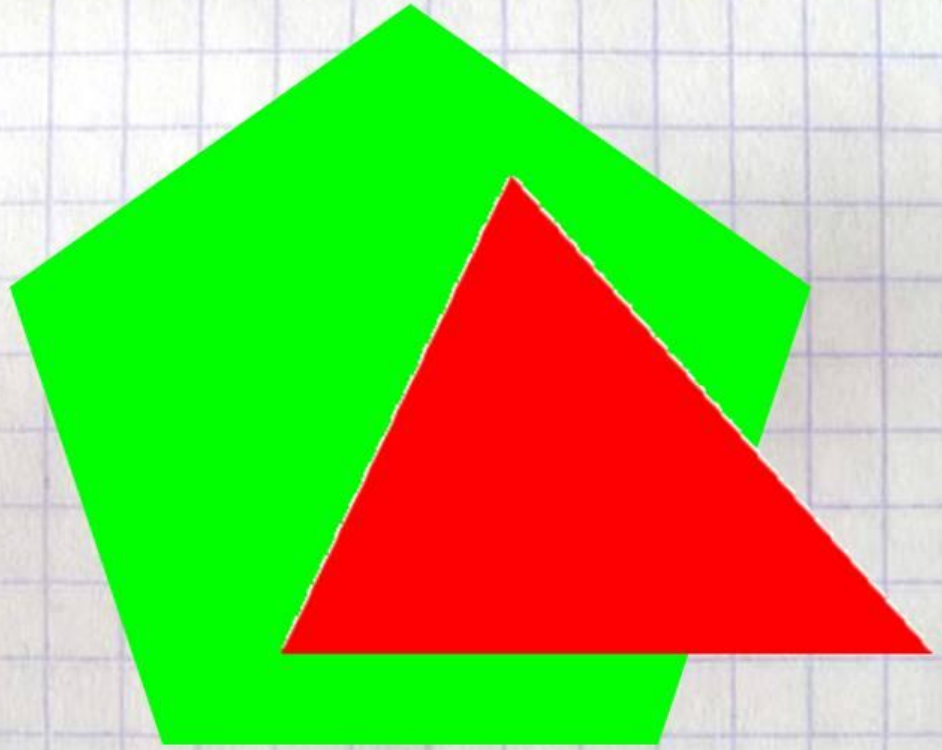

ГЕОМЕТРИЯ

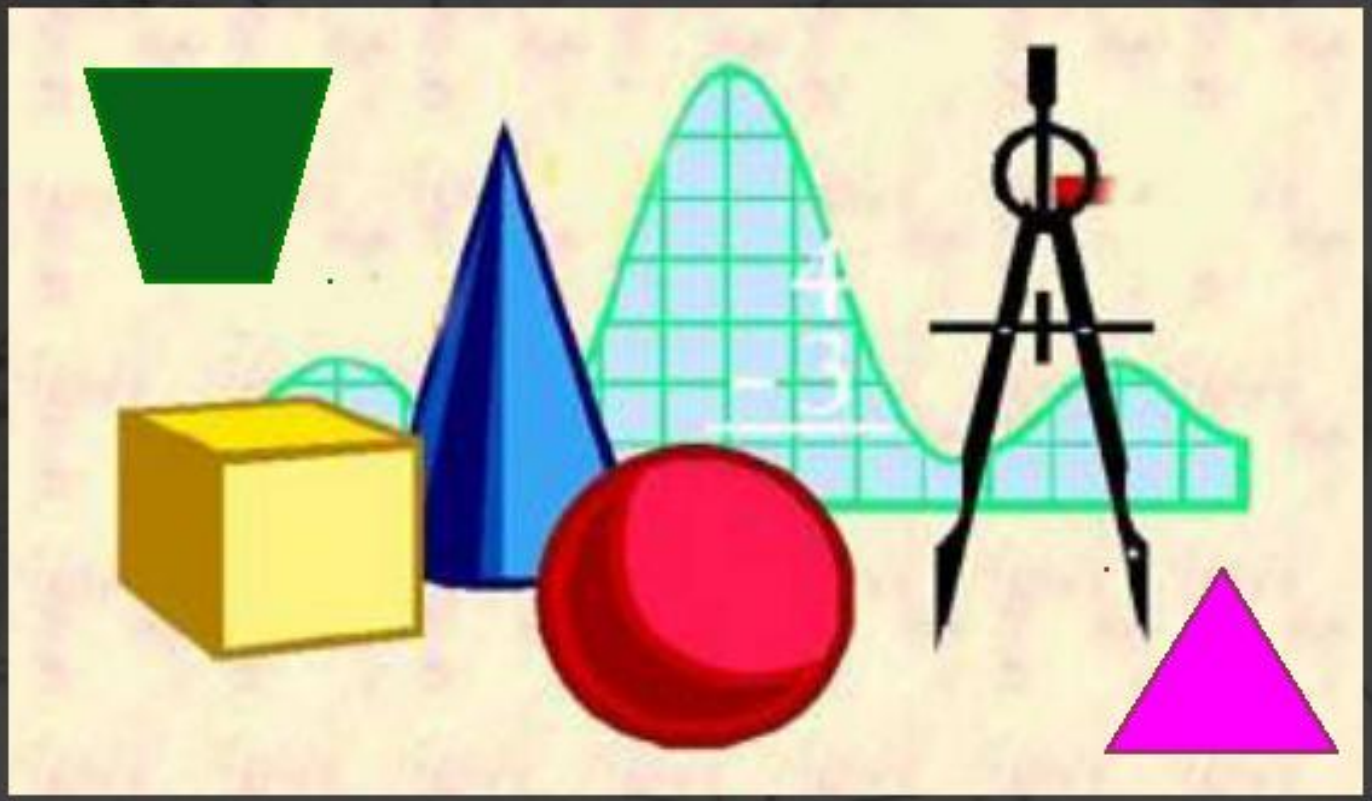

наука, изучающая формы, размеры и взаимное расположение геометрических фигур на плоскости и в пространстве

ГЕОМЕТРИЯ

Планиметрия

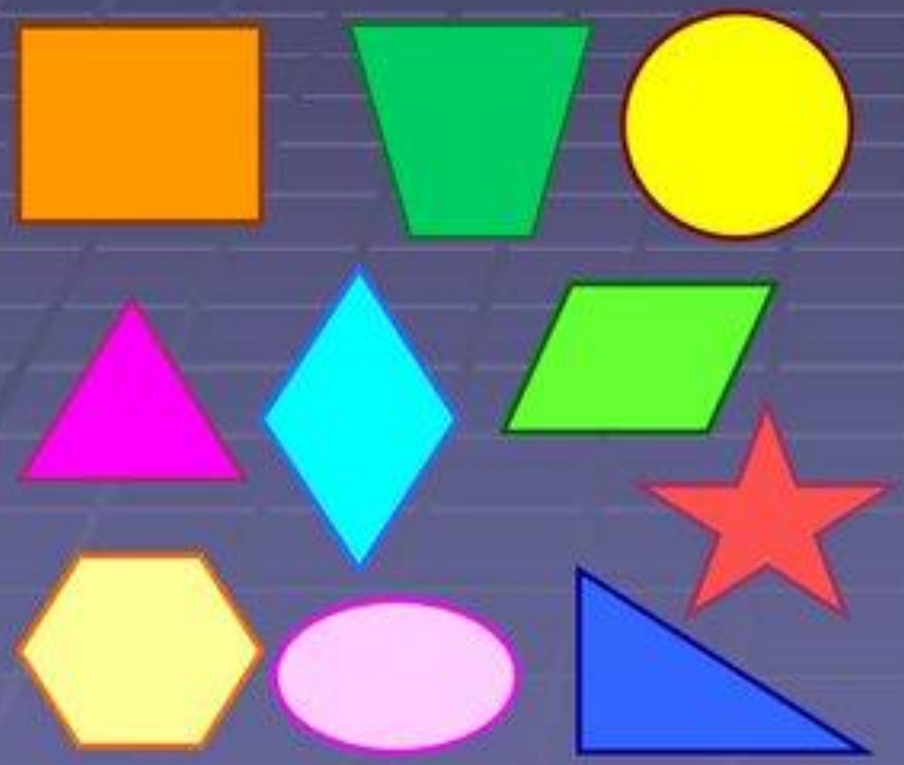

Изучает свойства фигур на плоскости

Стереометрия

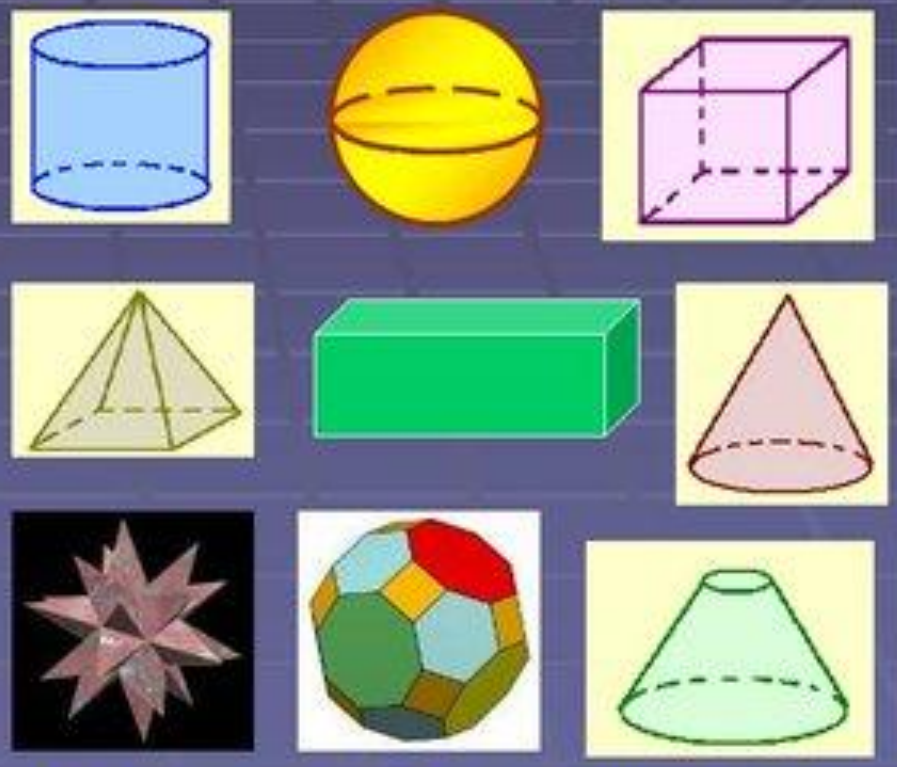

Изучает свойства фигур в пространстве

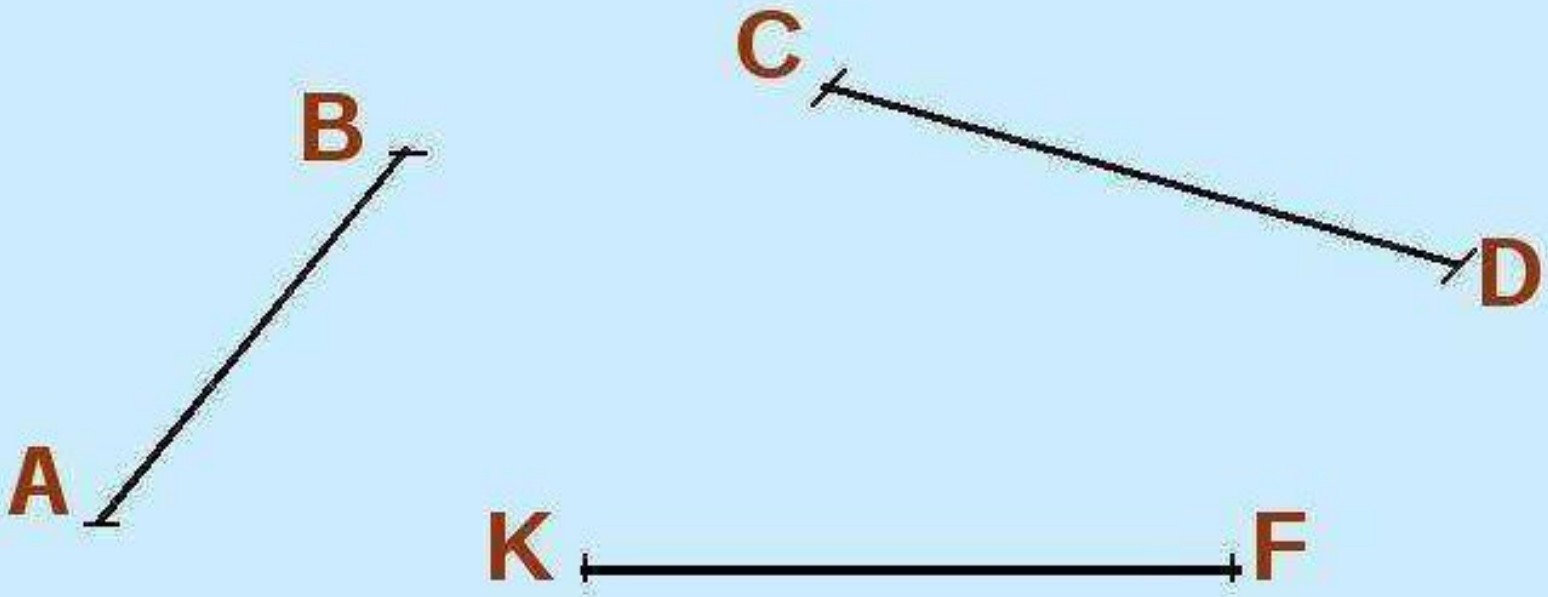

Отрезок – это часть прямой линии, ограниченная с обеих сторон точками.

Выразите в сантиметрах:

9 дм 6 см = 5 дм 1 см =

11 дм 3 см =

Выразите в дециметрах и сантиметрах:

18 см = 303 см =

53 см =

Выразите в миллиметрах:

3 см 2 мм = 1 дм 5 см 3 мм =

4 см =

Задание.

1. Начертите отрезок OM. Отметьте на нем точки C и K. Запишите все получившиеся отрезки.

2. На отрезке AD отмечены точки B и C так, что C лежит между точками A и B. Найдите длину отрезка AD, если длина отрезка AC равна 15 см, длина отрезка CB на 8 см больше длины отрезка AC, а длина отрезка BD в 2 раза больше длины отрезка AB.

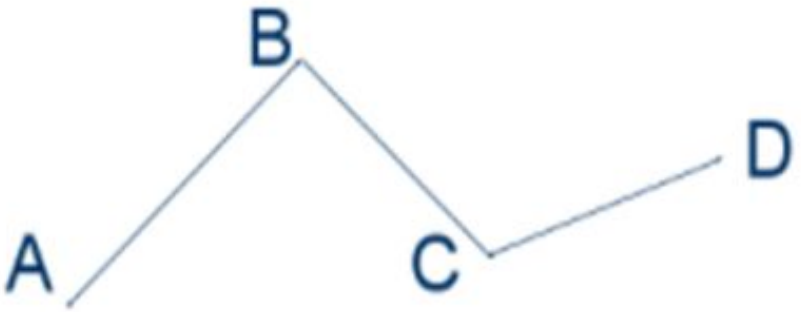

Ломаная – это последовательное соединение нескольких отрезков.

ABCD – ломаная.

AB, BC, CD – звенья ломаной.

A, B, C,D – вершины ломаной.

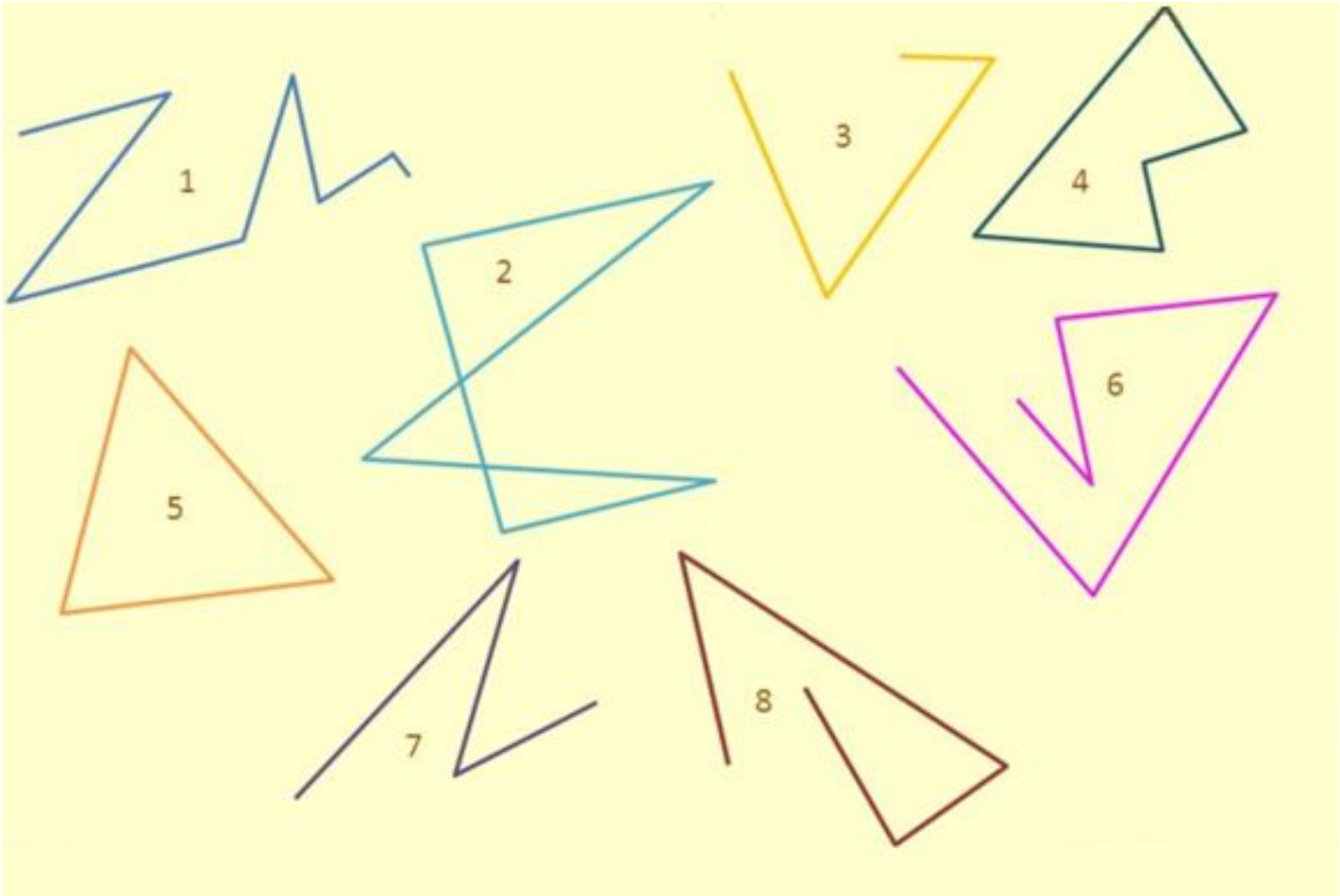

Ломаные линии бывают замкнутые, незамкнутые и пересекающиеся.

Задание

Построить незамкнутую самопересекающуюся ломаную ABCD.

Построить замкнутую самопересекающуюся ломаную EFKLM.

Длина ломаной – это сумма длин всех звеньев ломаной.

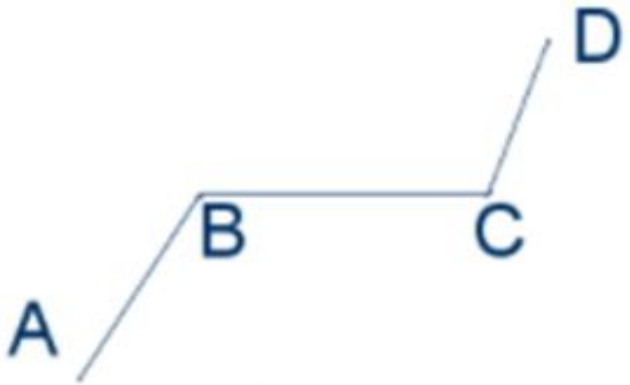

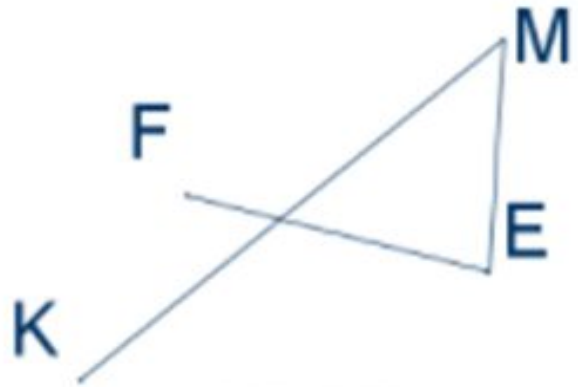

Найти длину ломаной ABCD, если AB = 3 см, BC = 4 см, CD = 2 см.

Найти длину ломаной KMEF, если KM = 5 см, ME = 1 см, EF = 3 см.

Построить данные ломаные линии.

Многоугольники.

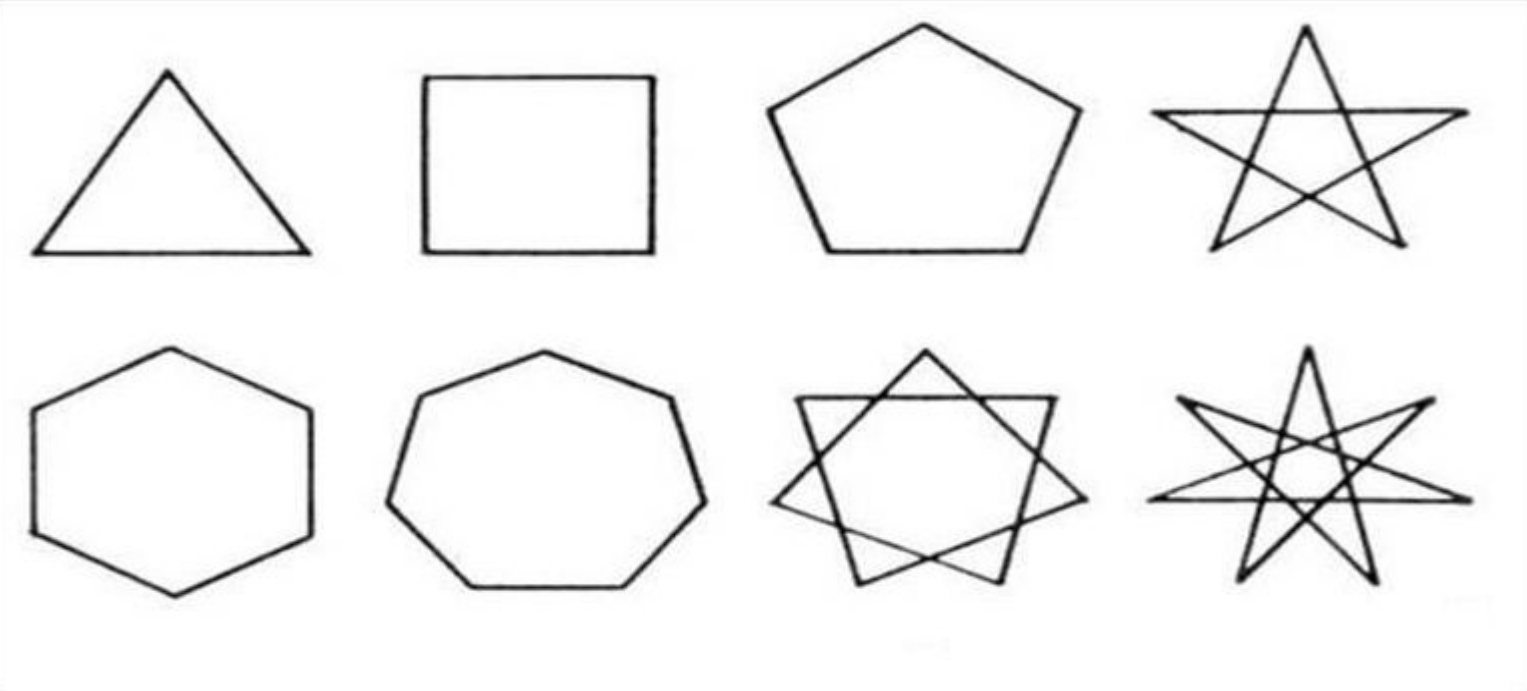

Многоугольник- это часть плоскости ограниченная, замкнутой ломаной линией.

Виды четырехугольников

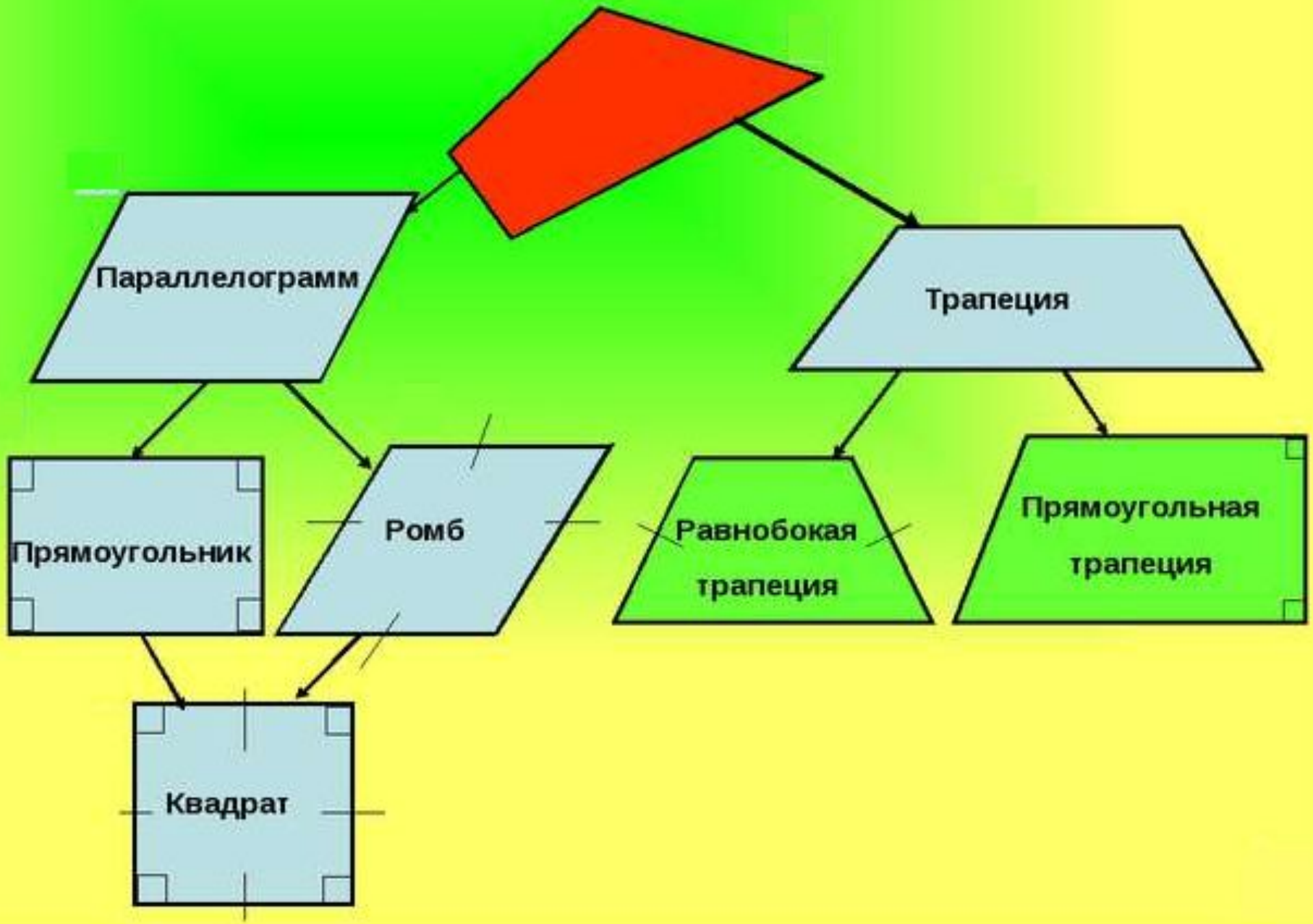

Задание:

Постройте в тетради пятиугольник ABCDE. Измерьте его стороны и запишите результаты. Вычислите его периметр, выразите его в миллиметрах.