Безопасное колесо

Знатоки правил дорожного движения

Тренинг 3

Вопрос № 1.

ВОПРОС № 1

КТО ИЗ УЧАСТНИКОВ ДОРОЖНОГО ДВИЖЕНИЯ ПРОЕДЕТ ПЕРЕКРЕСТОК ПЕРВЫМ?

00:25

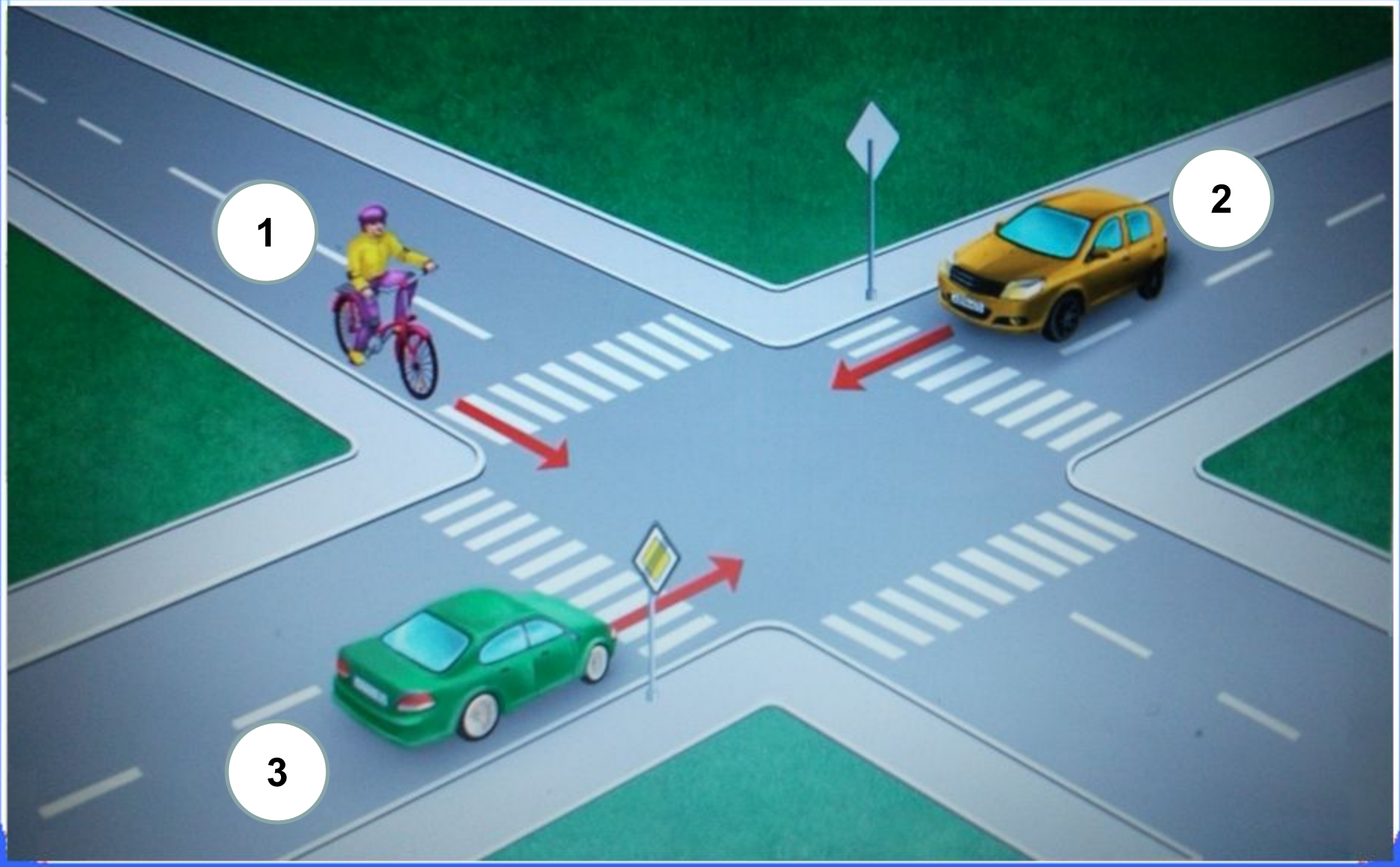

Вопрос № 2.

ВОПРОС № 2

КТО ИЗ УЧАСТНИКОВ ДОРОЖНОГО ДВИЖЕНИЯ ПРОЕДЕТ ПЕРЕКРЕСТОК ВТОРЫМ ?

00:25

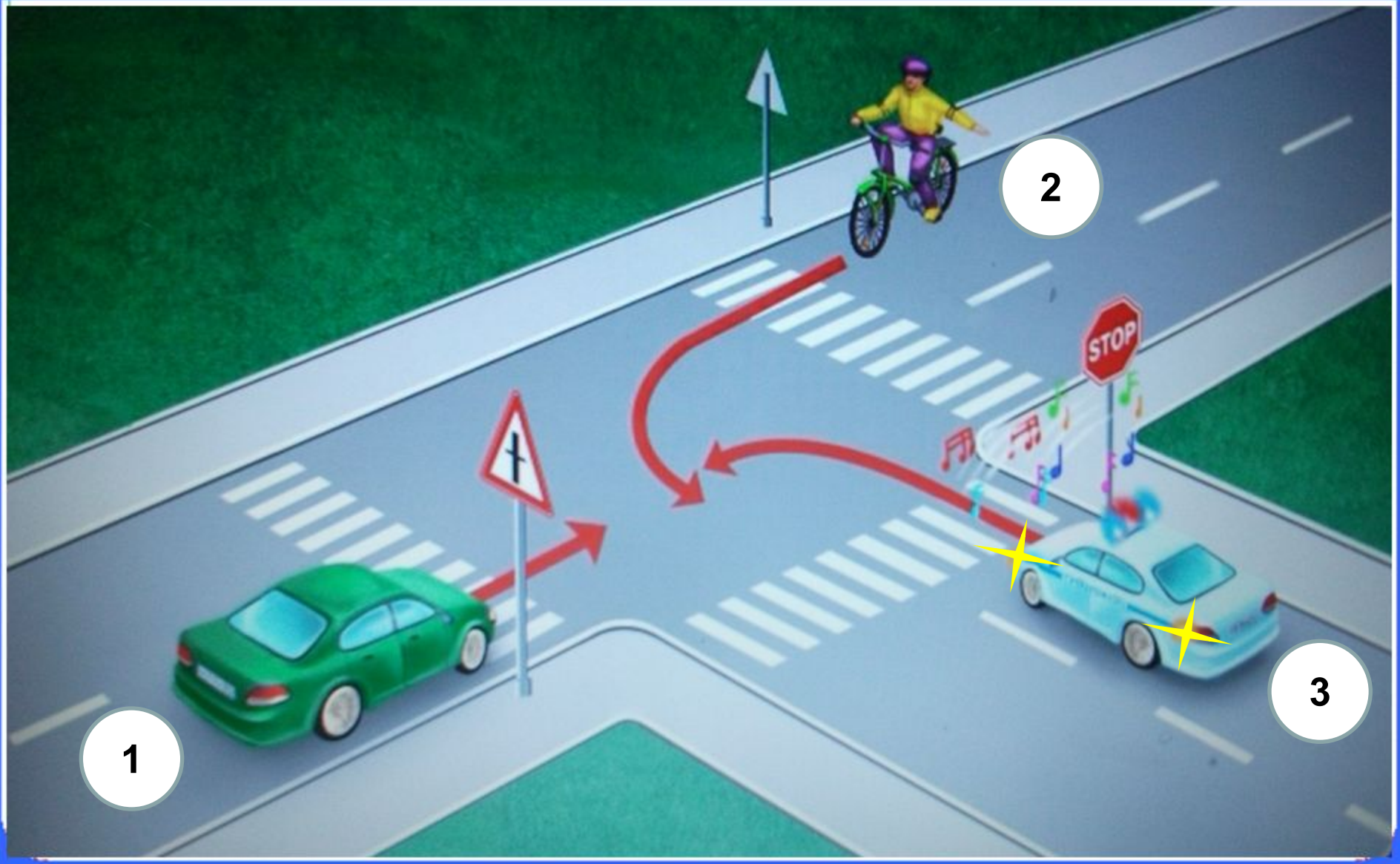

Вопрос № 3.

ВОПРОС № 3

КТО ИЗ УЧАСТНИКОВ ДОРОЖНОГО ДВИЖЕНИЯ ПРОЕДЕТ ПЕРЕКРЕСТОК ТРЕТЬИМ ?

00:25

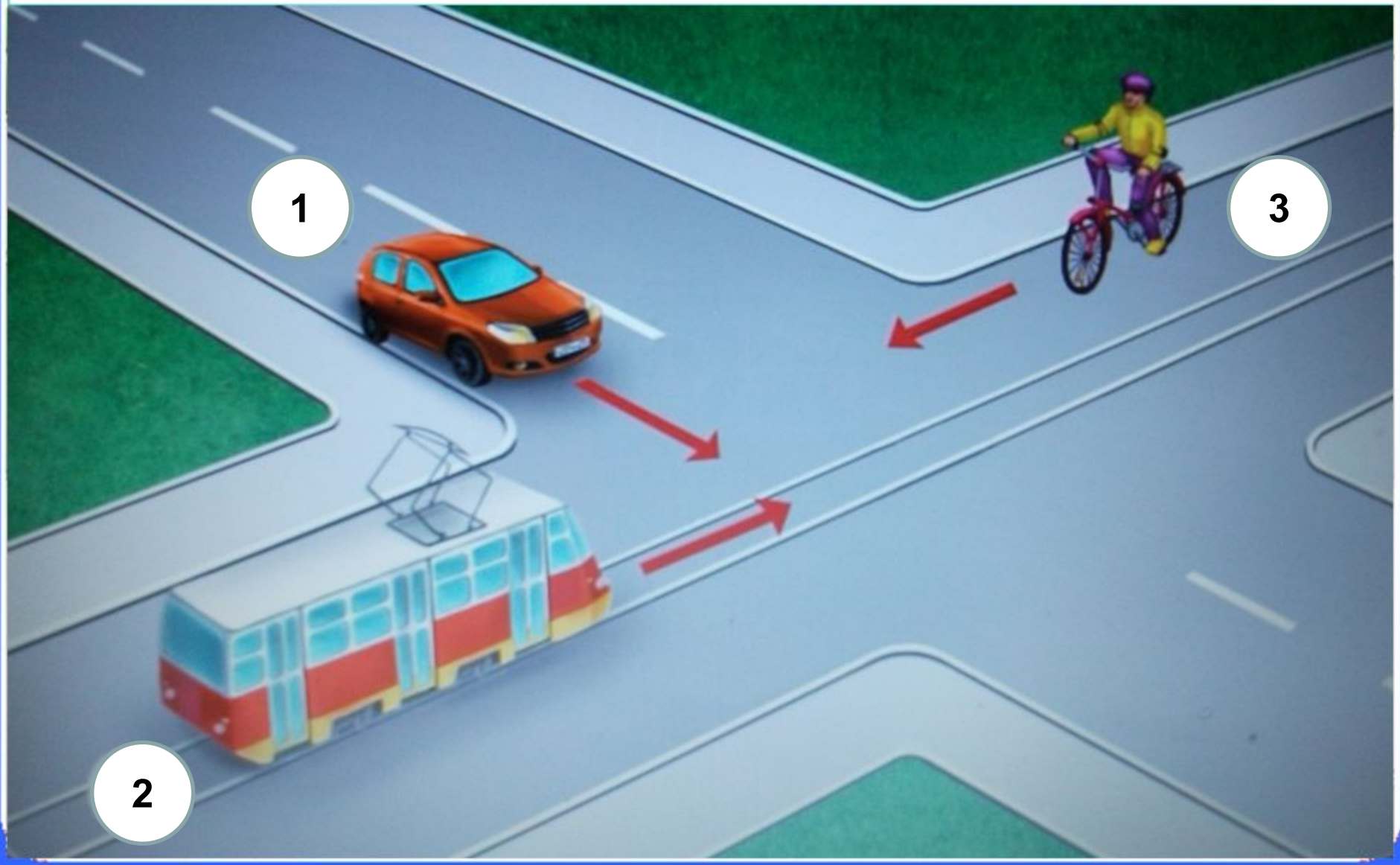

Вопрос № 4.

ВОПРОС № 4

ОПРЕДЕЛИТЕ ПОРЯДОК ПРОЕЗДА ПЕРЕКРЕСТКА.

00:25

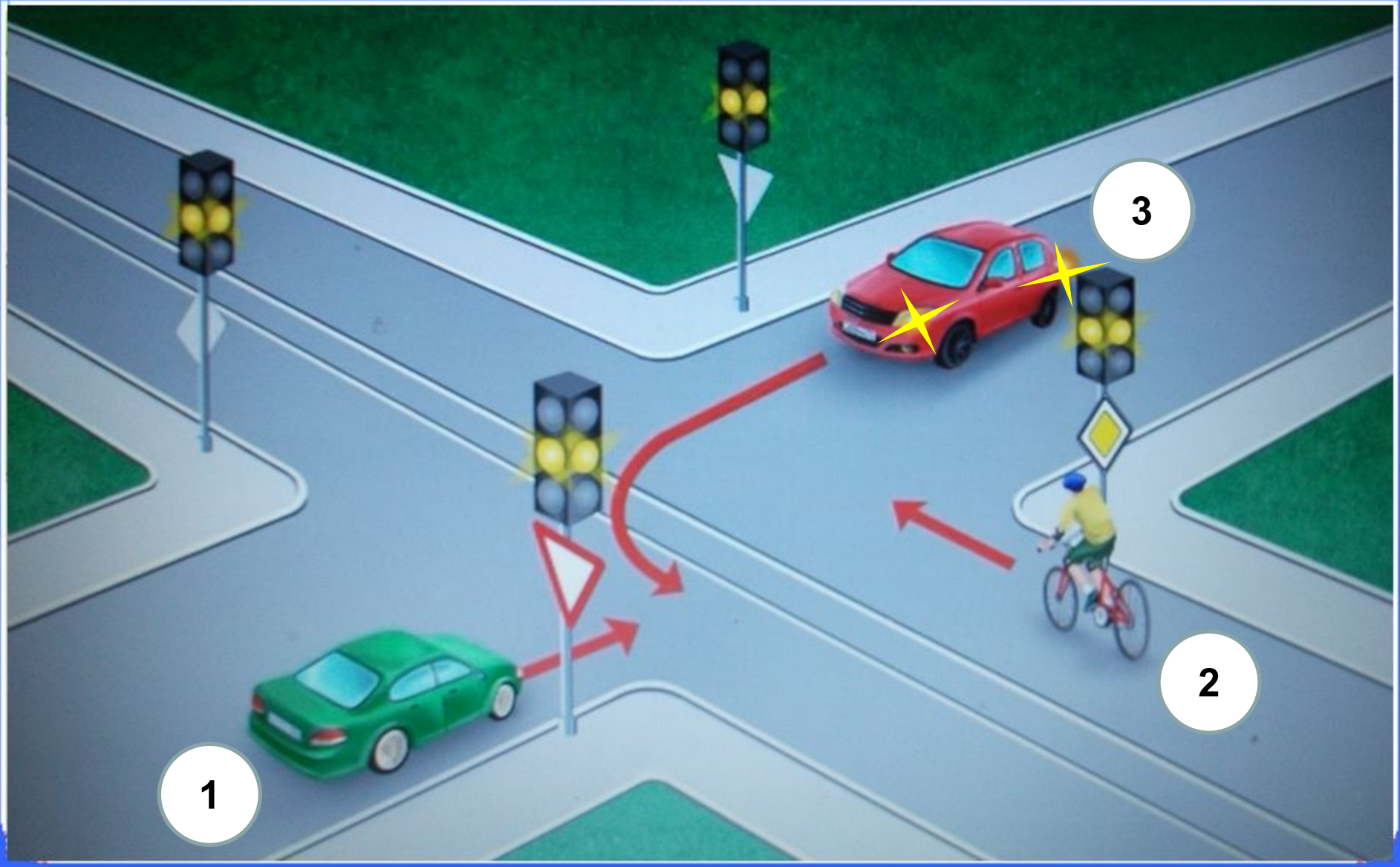

Вопрос № 5.

ВОПРОС № 5

КОМУ ДОЛЖЕН УСТУПИТЬ ДОРОГУ ВЕЛОСИПЕДИСТ?

00:25

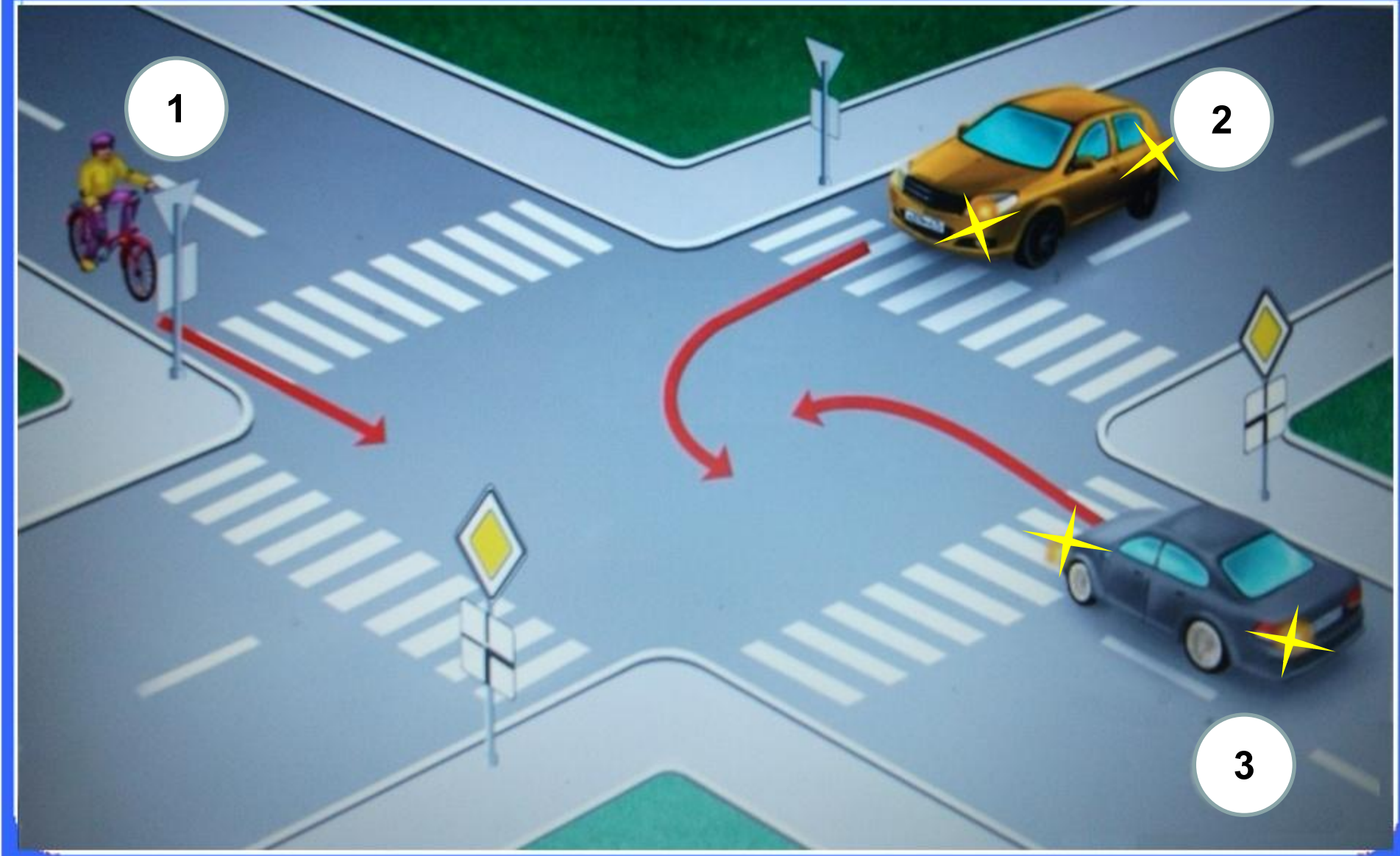

Вопрос № 6.

ВОПРОС № 6

Определите кто проедет перекресток последним?

00:25

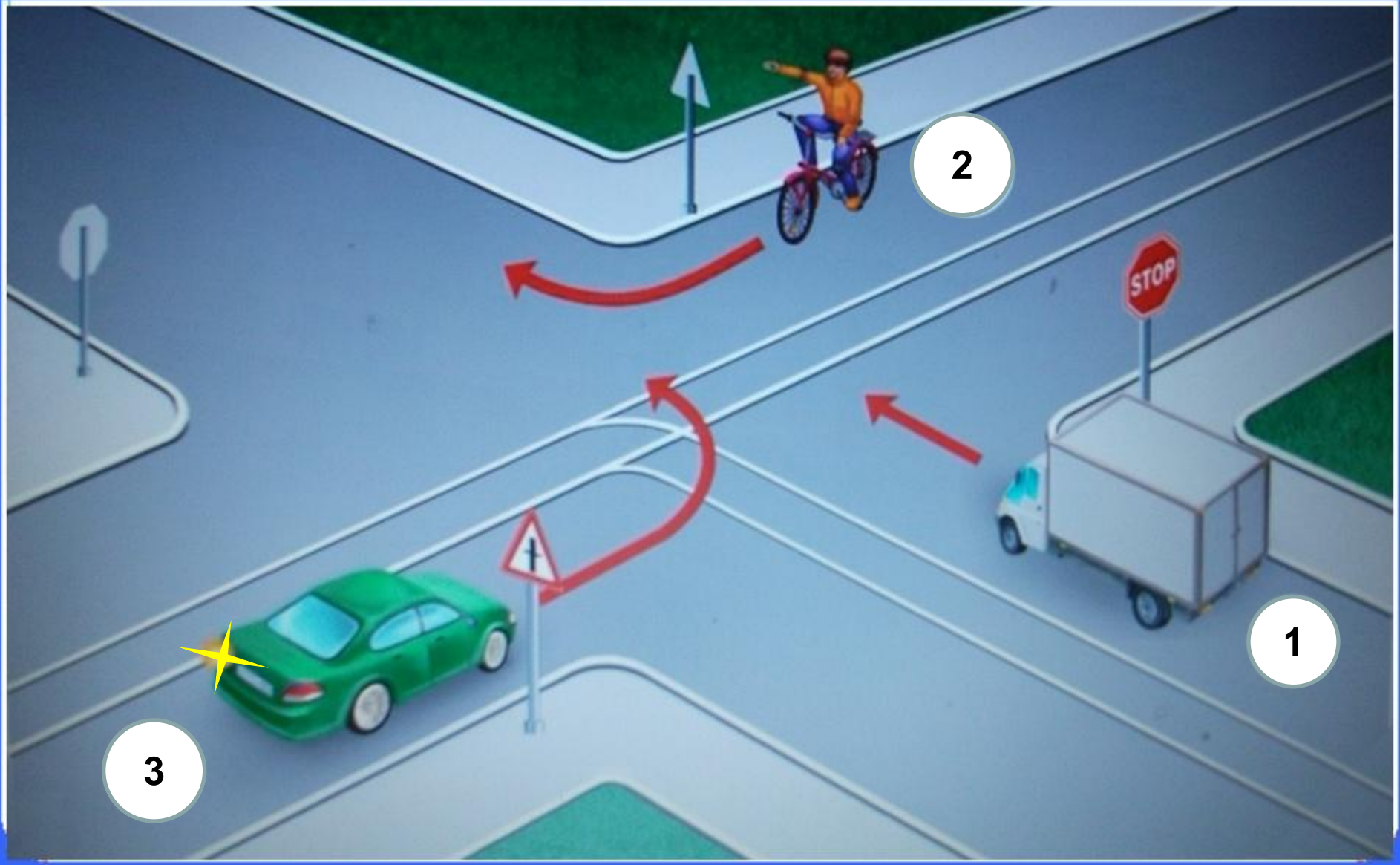

Вопрос № 7.

ВОПРОС № 7

ОПРЕДЕЛИТЕ КОМУ ДВИЖЕНИЕ ЗАПРЕЩЕНО ?

00:25

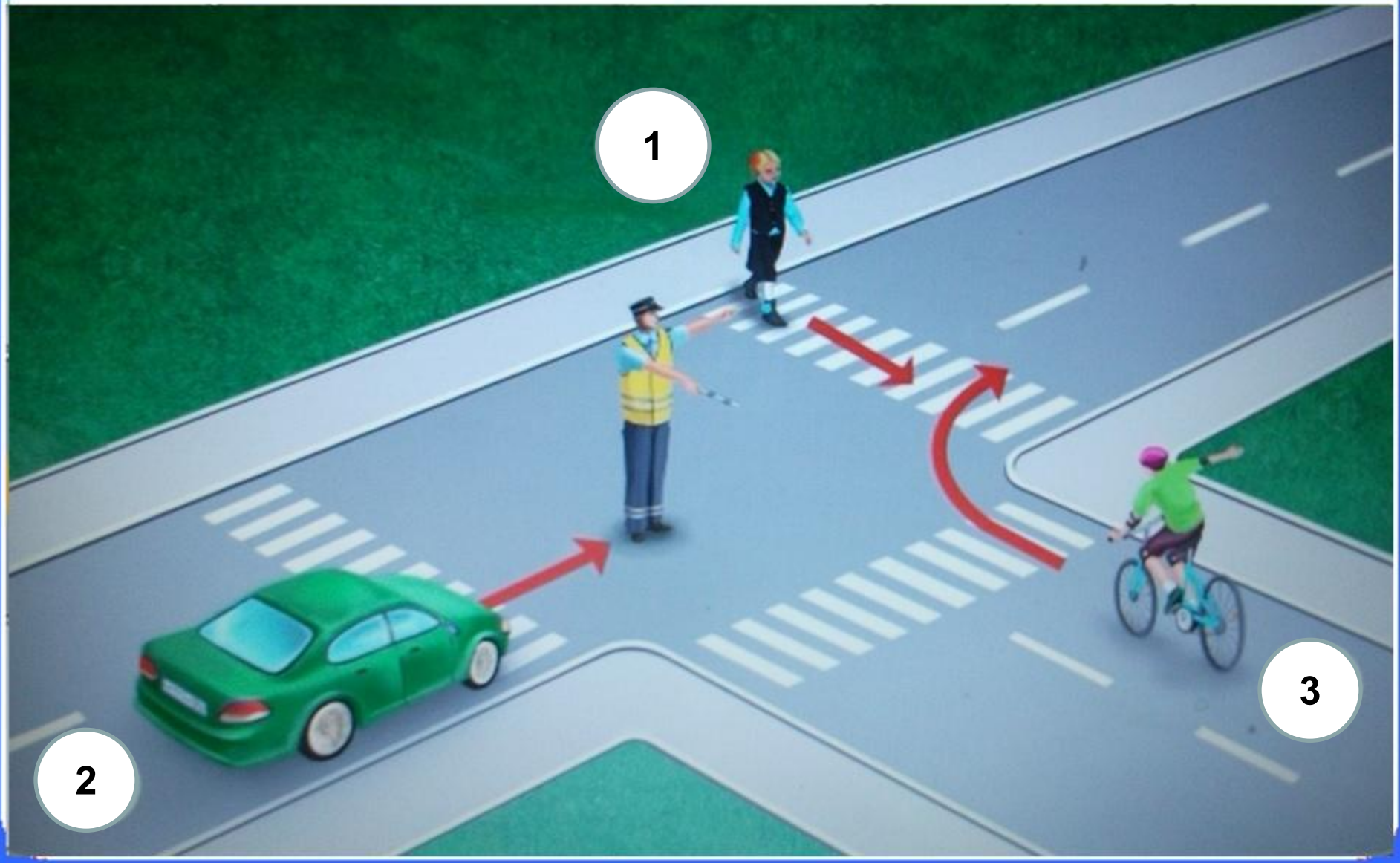

Вопрос № 8.

ВОПРОС № 8

ОПРЕДЕЛИТЕ КОМУ ДВИЖЕНИЕ РАЗРЕШЕНО ?

00:25

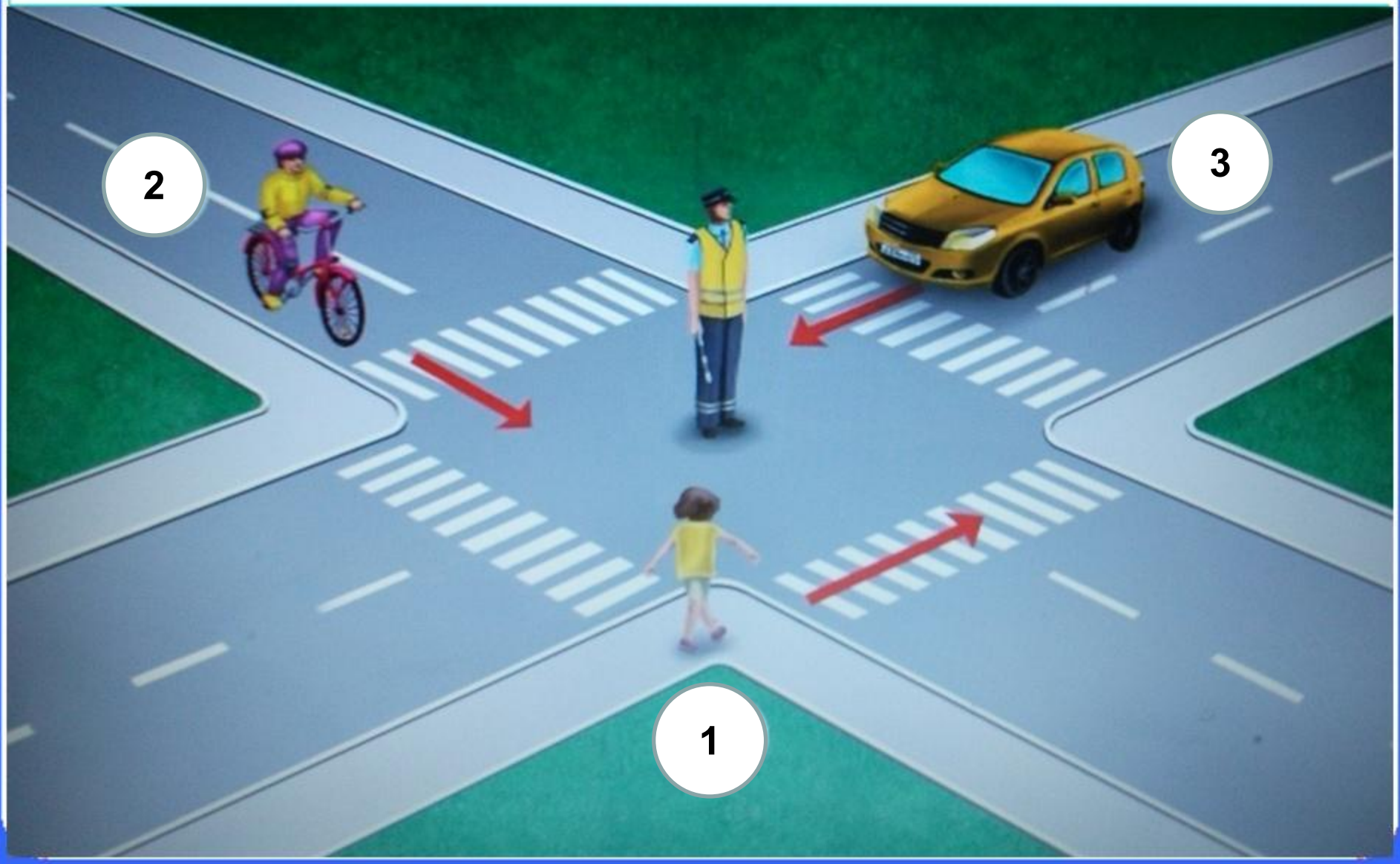

Вопрос № 9.

ВОПРОС № 9

ПОСМОТРИТЕ ВНИМАТЕЛЬНО НА ДОРОЖНУЮ СИТУАЦИЮ.

00:30

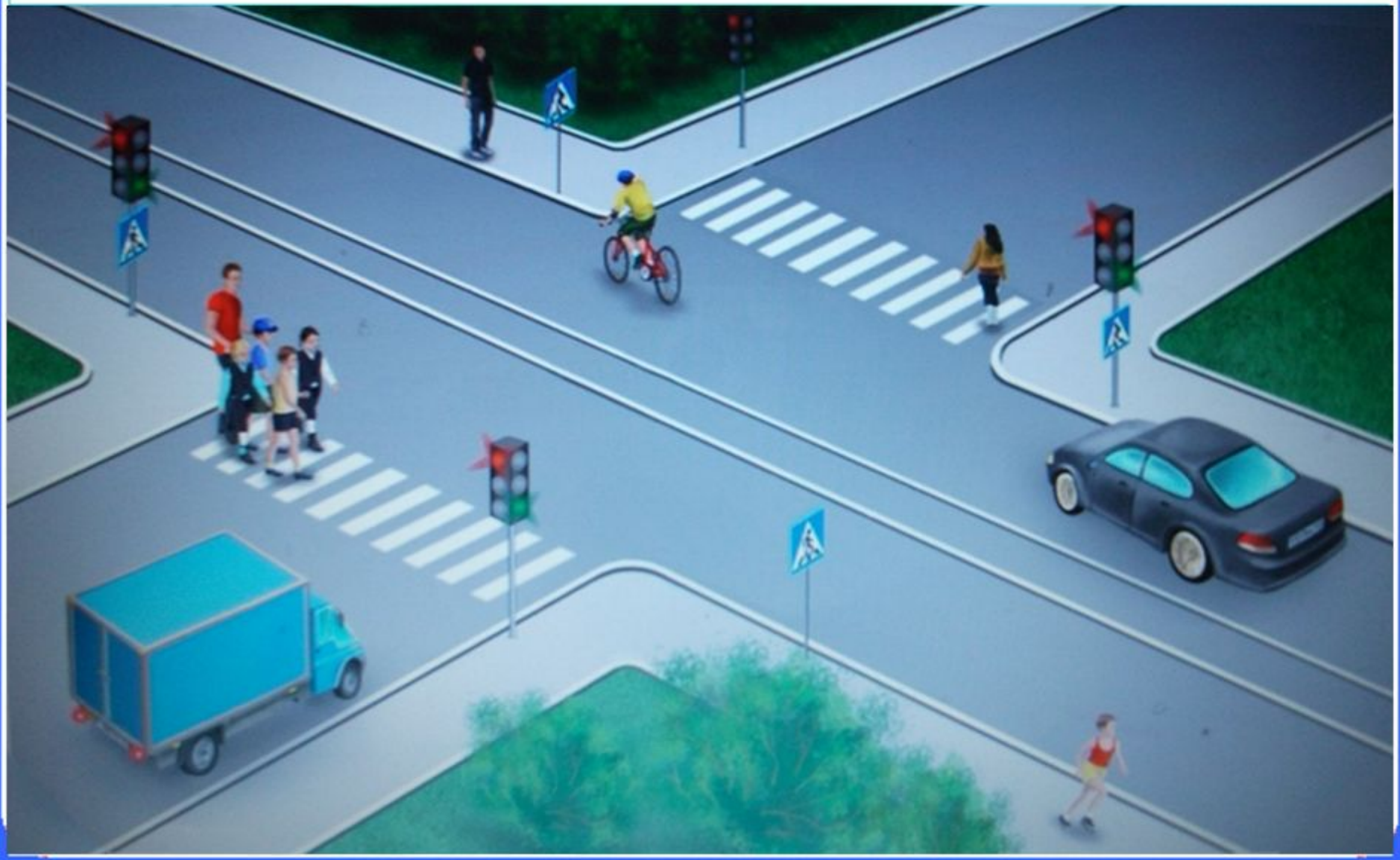

Выберите фрагменты не относящиеся к изображению.

ВОПРОС № 9

Выберите фрагменты не относящиеся к изображению.

00:15

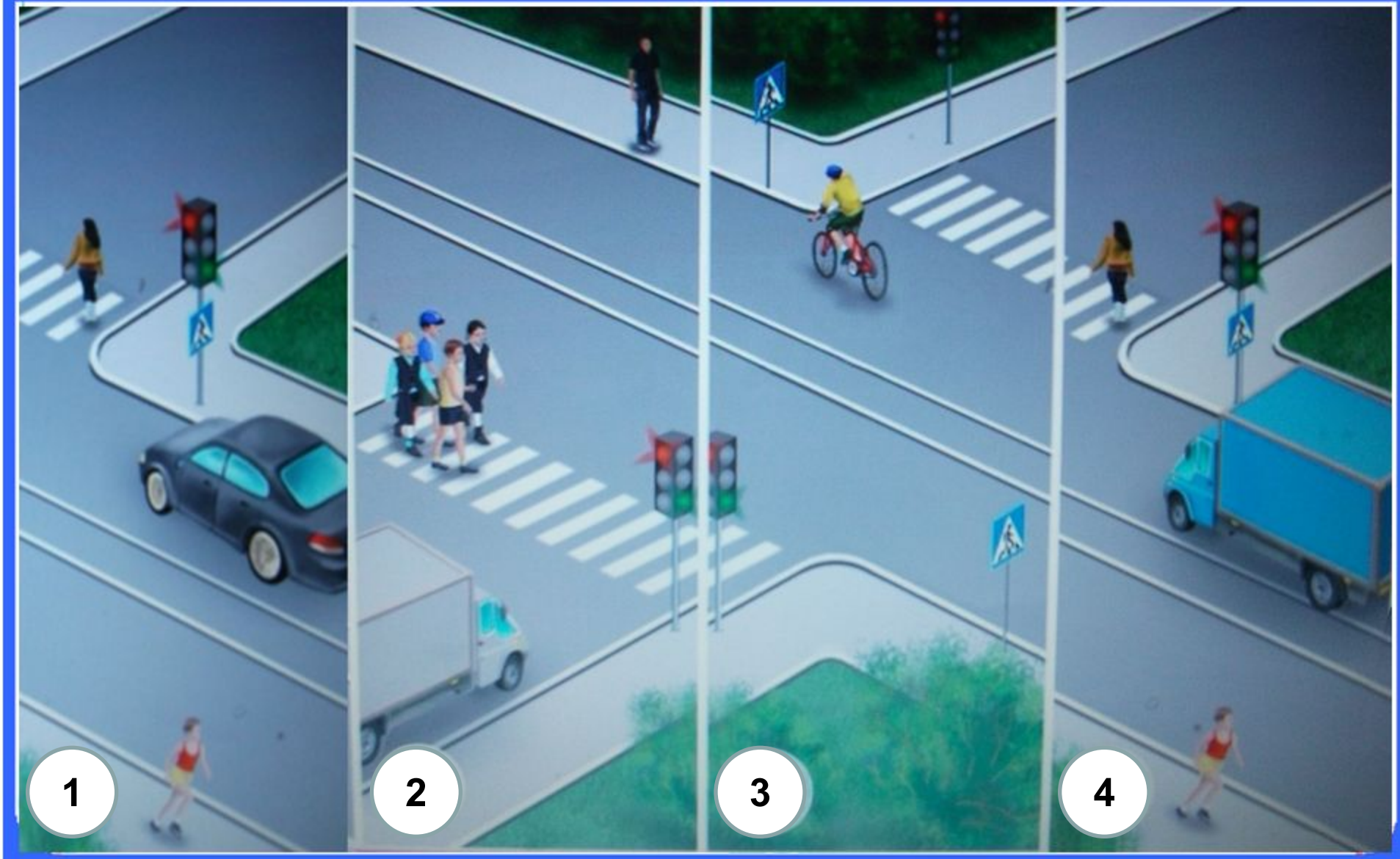

Вопрос № 10.

ВОПРОС
№ 10

ПОСМОТРИТЕ ВНИМАТЕЛЬНО
НА ДОРОЖНУЮ СИТУАЦИЮ.

00:30

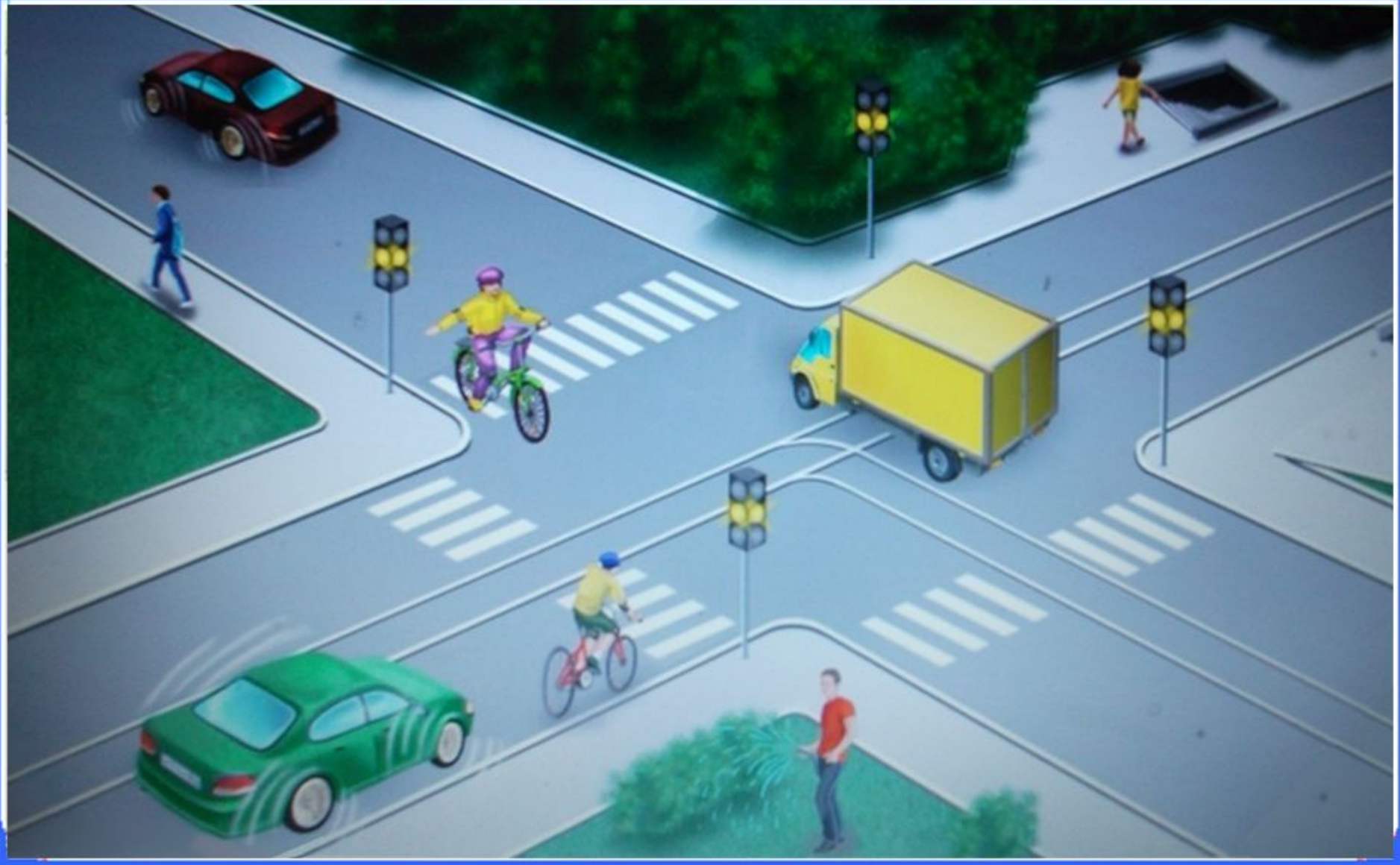

Выберите фрагменты относящиеся к изображению.

ВОПРОС
№ 10

Выберите фрагменты относящиеся к изображению.

00:15

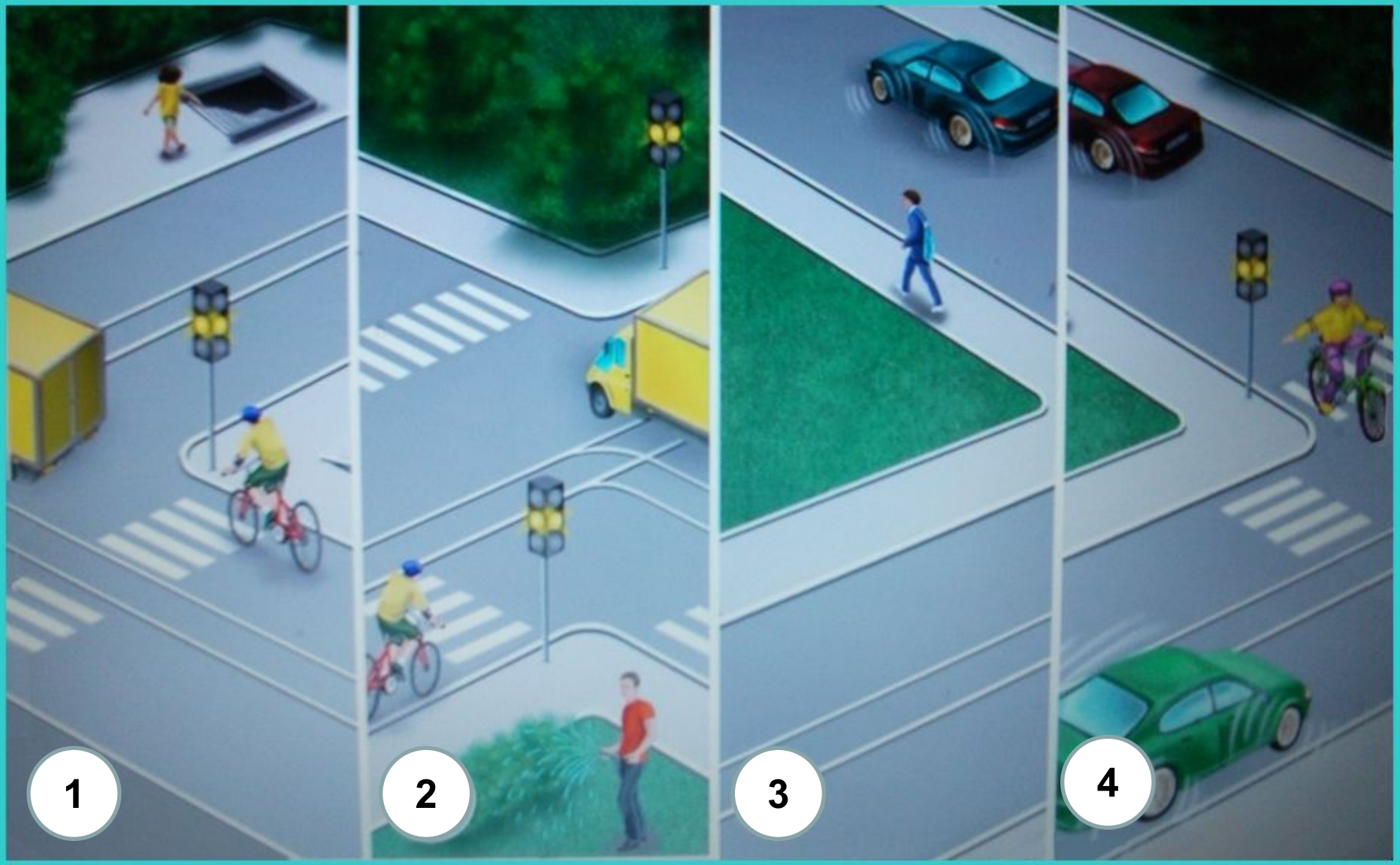

Вопрос № 11.

ВОПРОС № 11

КАКИЕ ИЗ ПРЕДЛОЖЕННЫХ ПРЕДМЕТОВ НЕ ВХОДЯТ В ЗАЩИТНУЮ ЭКИПИРОВКУ ВЕЛОСИПЕДИСТА?

00:30

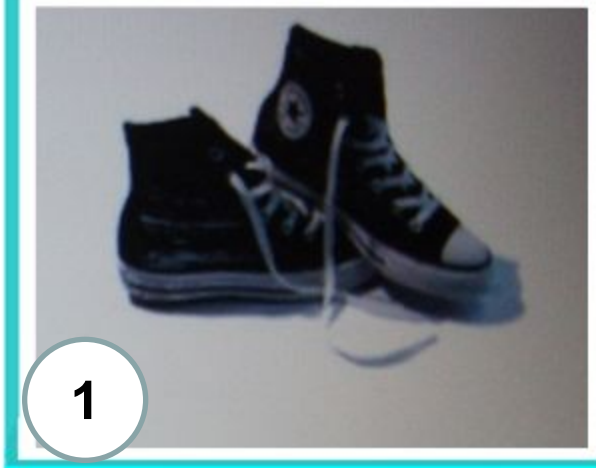

Кеды

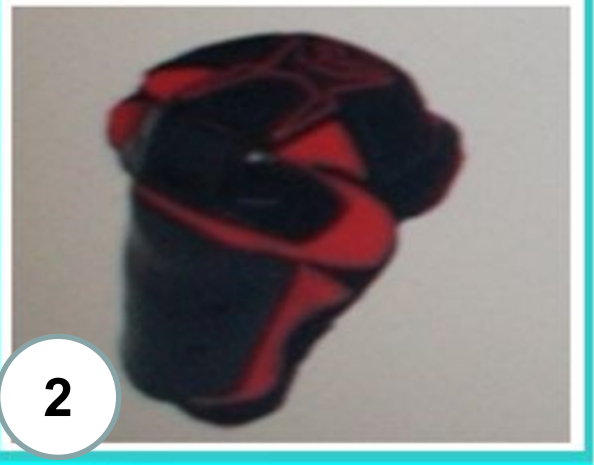

Налокотники

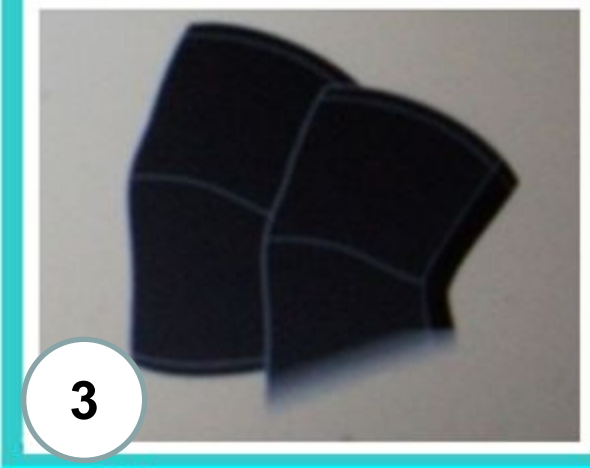

Наколенники

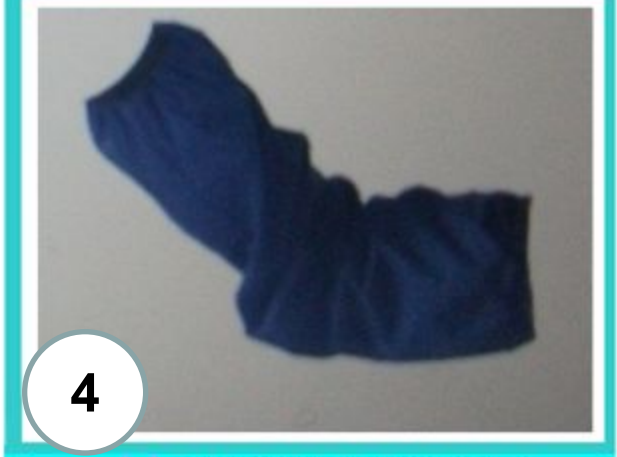

Нарукавники

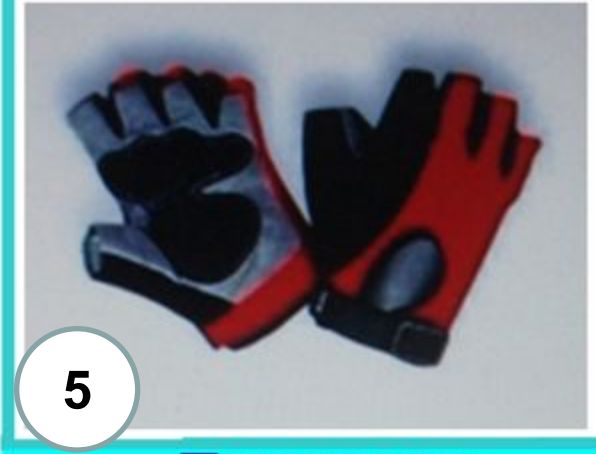

Перчатки

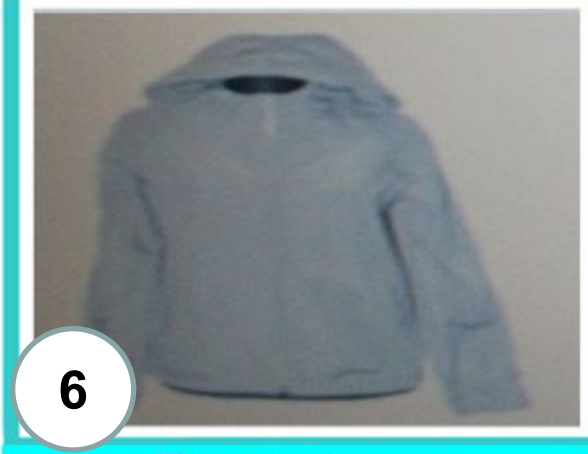

Ветровка

Вопрос № 12.

ВОПРОС № 12

КАКАЯ ДЕТАЛЬ ВЕЛОСИПЕДА НАЗВАННА НЕПРАВИЛЬНО?

00:30

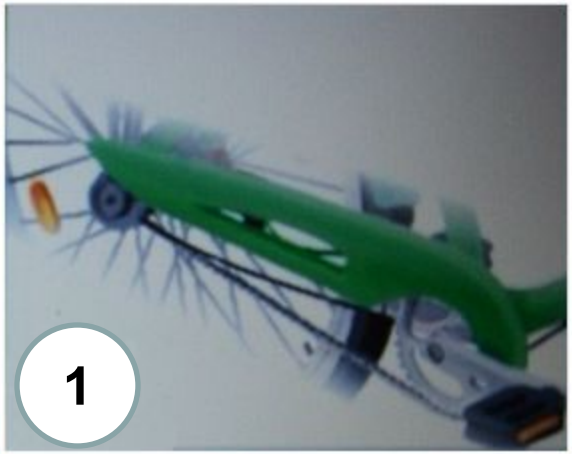

Цепь

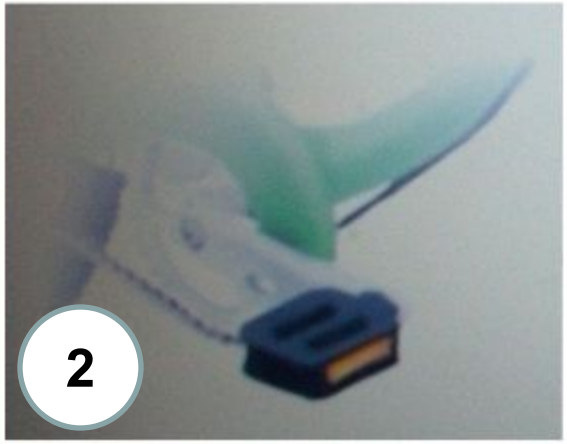

Педали

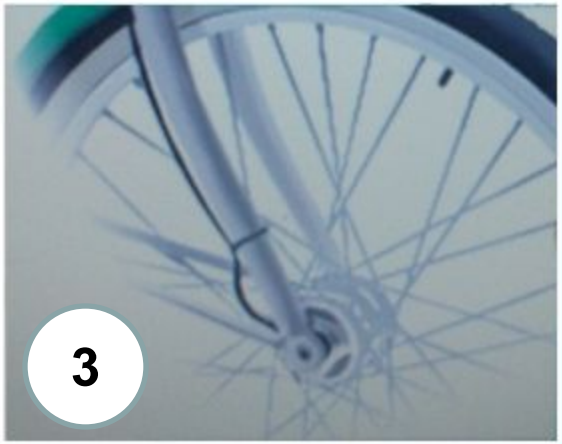

Спицы

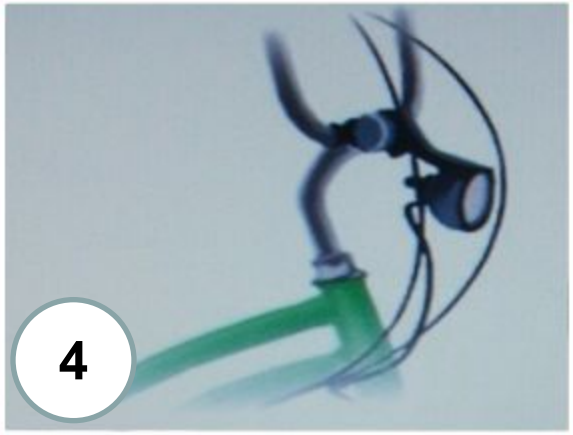

Задняя втулка

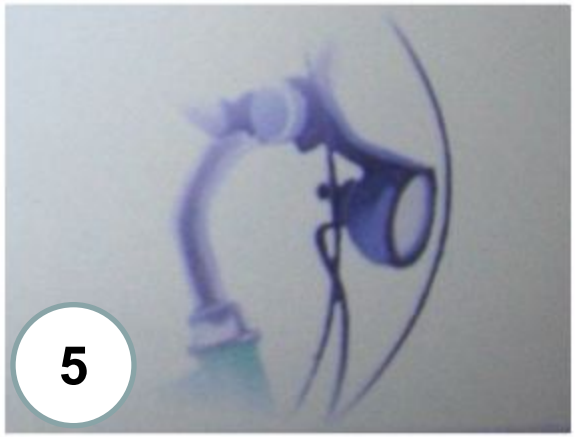

Отражатель

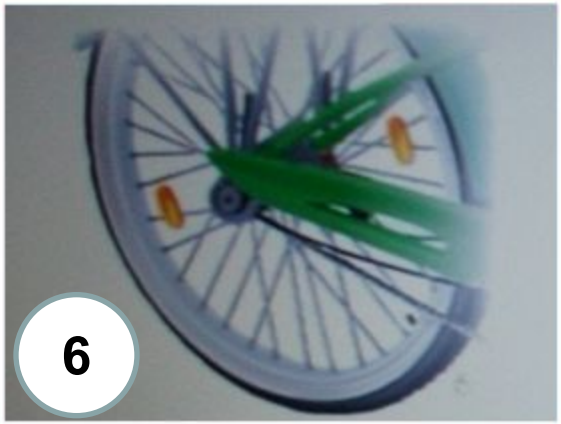

Колесо

Вопрос № 13.

ВОПРОС № 13

КТО СОБЛЮДАЕТ ПРАВИЛА ДОРОЖНОГО ДВИЖЕНИЯ?

00:30

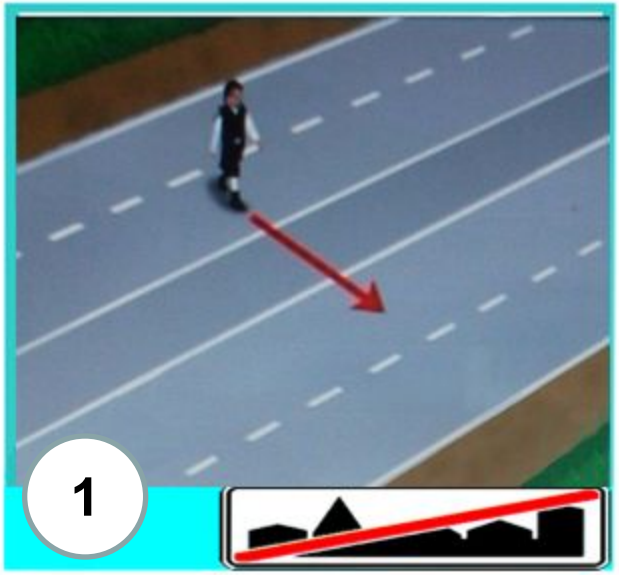

1

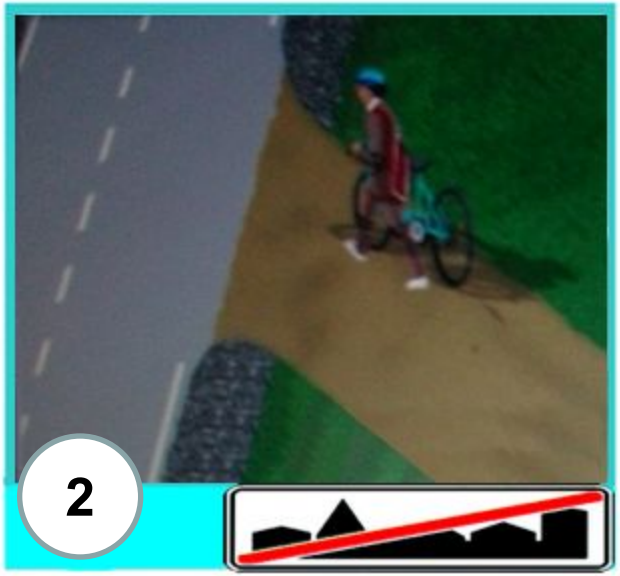

2

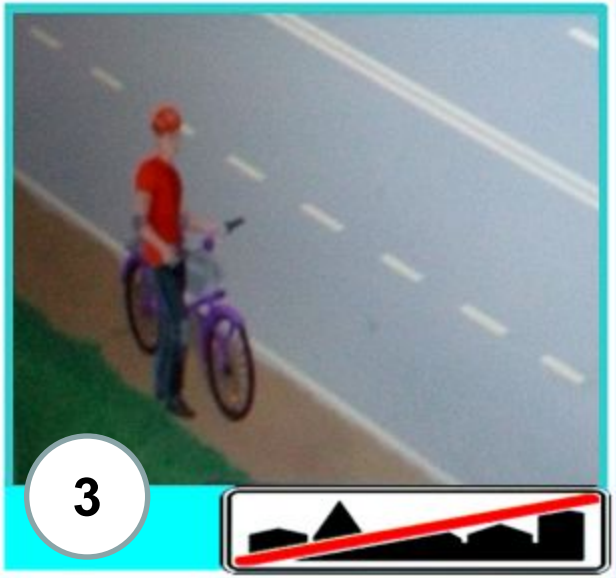

3

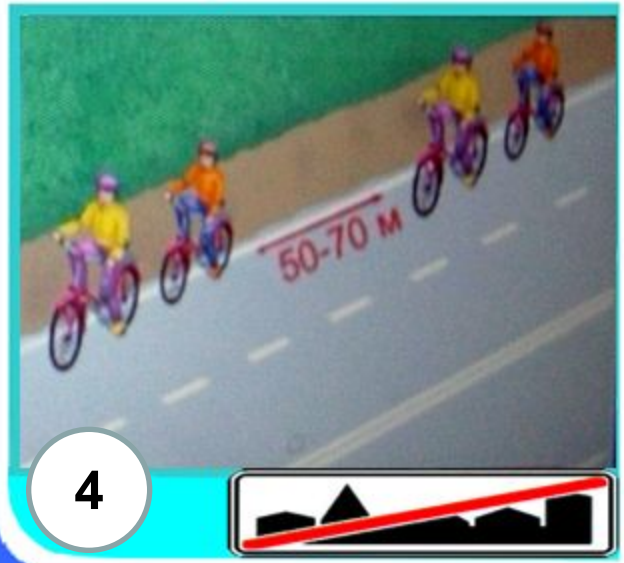

4

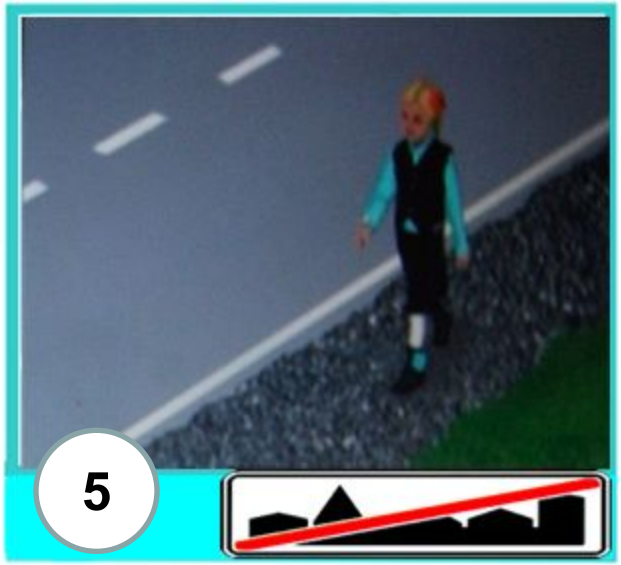

5

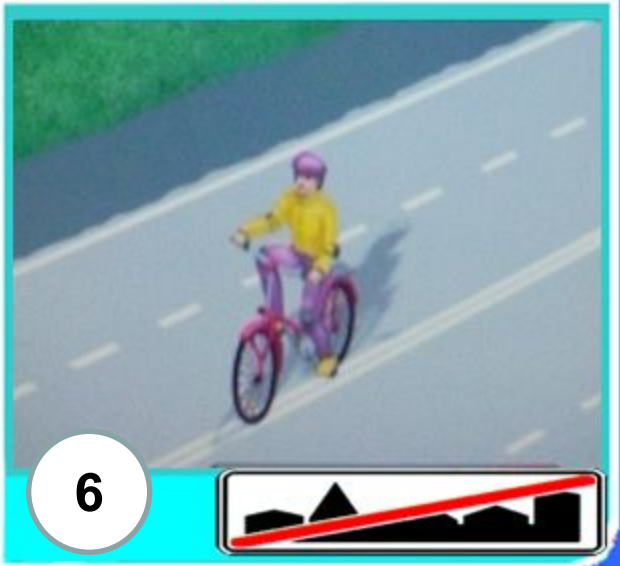

6

Вопрос № 14.

ВОПРОС № 14

КАКАЯ ГРУППА ДЕТЕЙ ПЕРЕДВИГАЕТСЯ ПРАВИЛЬНО?

00:15

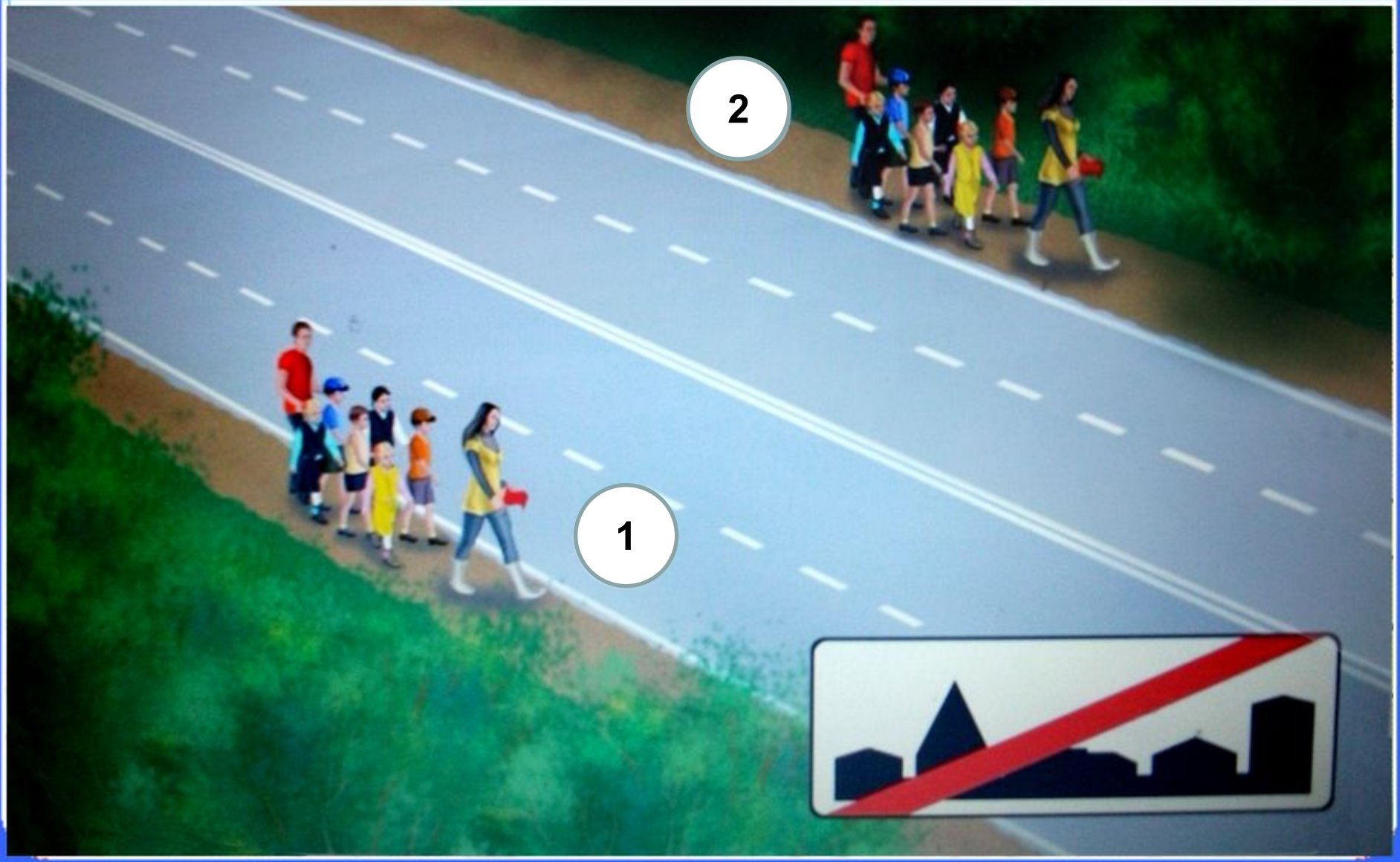

Вопрос № 15.

ВОПРОС № 15

КТО ИЗ УЧАСТНИКОВ ДОРОЖНОГО ДВИЖЕНИЯ СОБЛЮДАЕТ ПРАВИЛА?

00:30

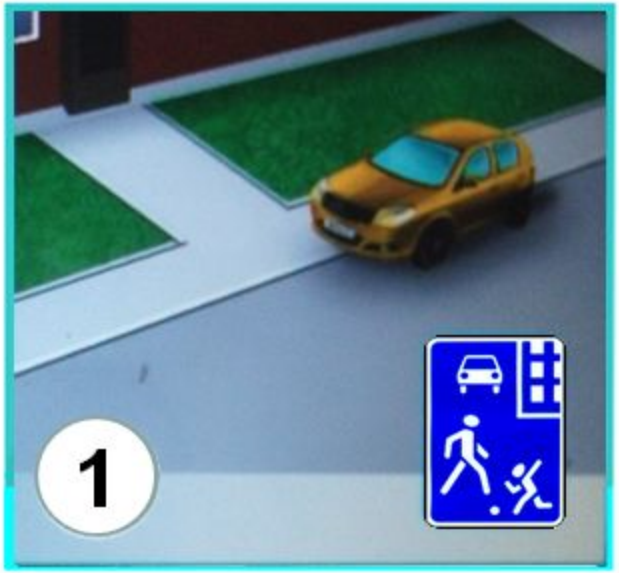

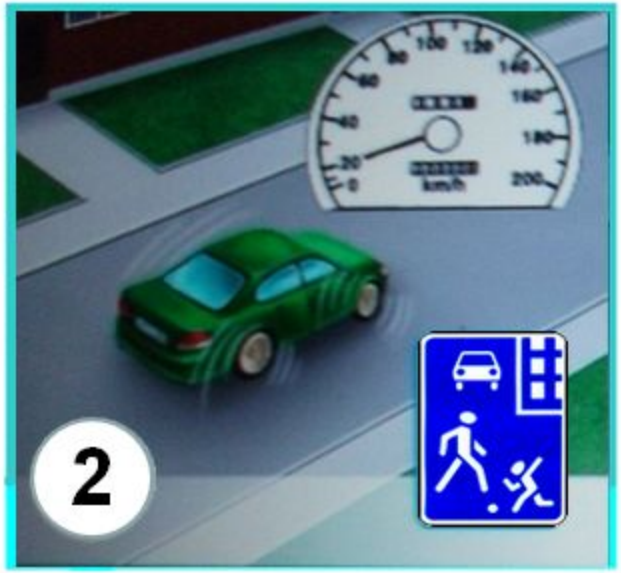

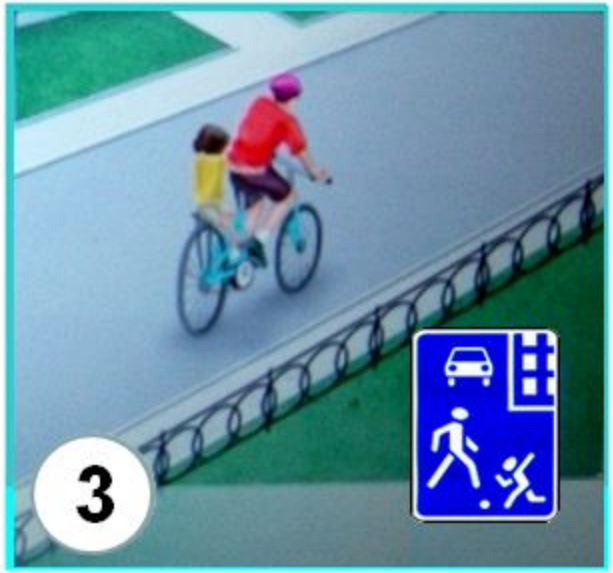

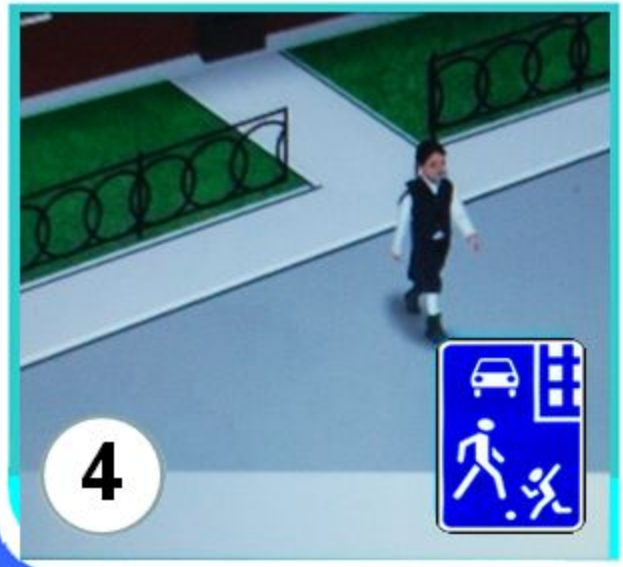

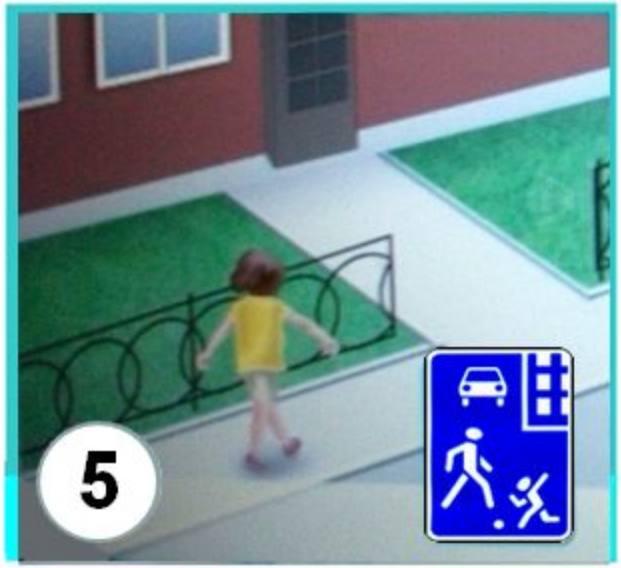

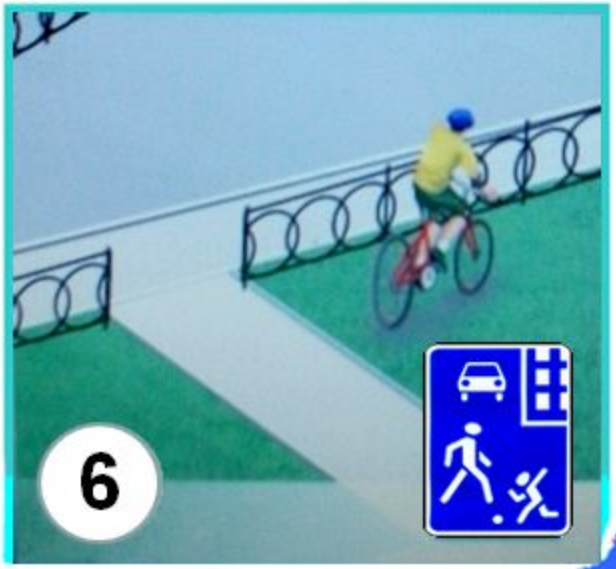

Вопрос № 16.

ВОПРОС № 16

СОБЛЮДАЕТ ЛИ ПЕШЕХОД ПРАВИЛА ДОРОЖНОГО ДВИЖЕНИЯ В ДАННОЙ СИТУАЦИИ?

00:15

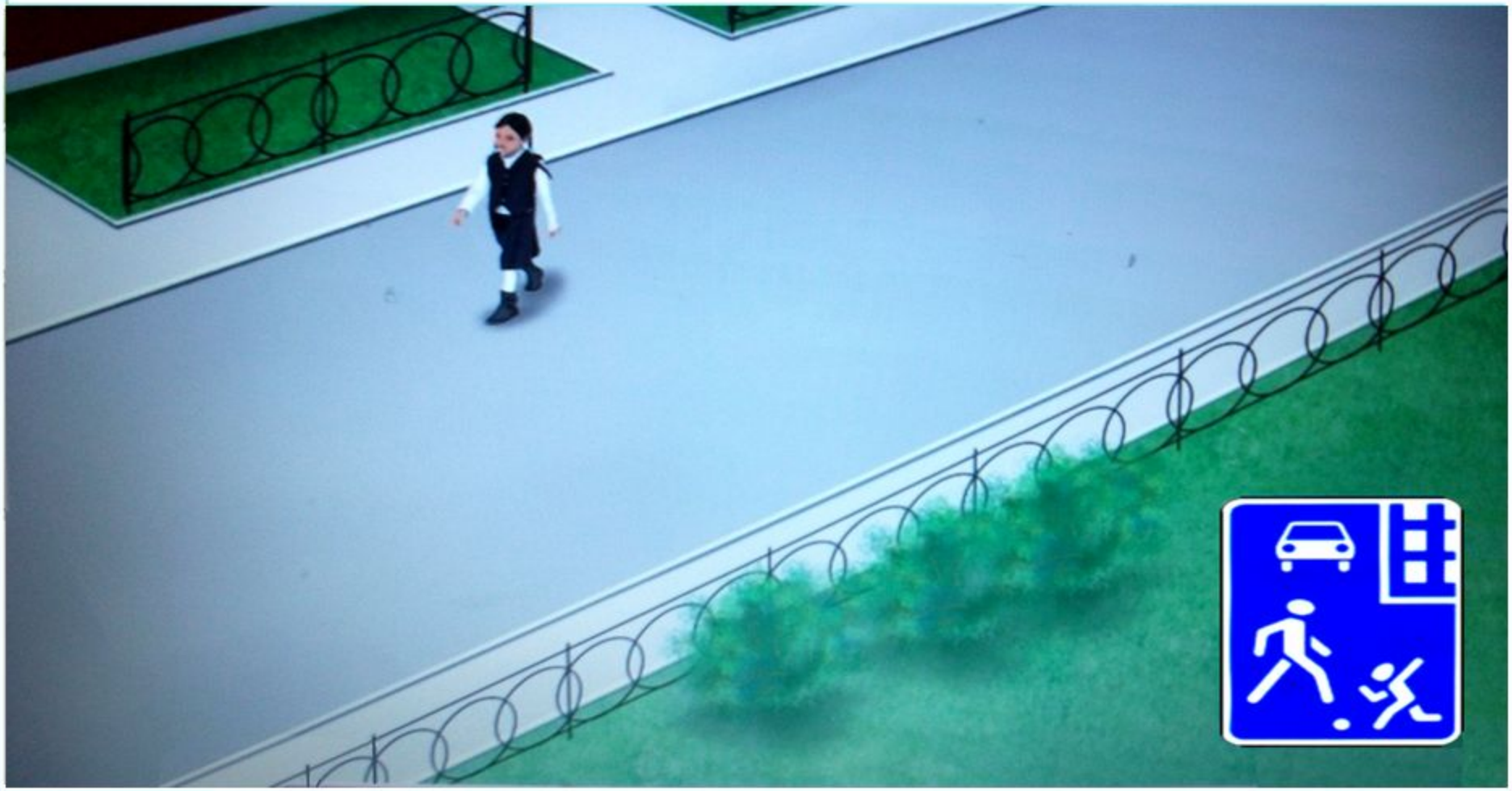

Варианты ответа : 1) Да 2) Нет

Вопрос № 17.

ВОПРОС № 17

УКАЖИТЕ, ГДЕ ПЕШЕХОДАМ ЗАПРЕЩЕНО ПЕРЕХОДИТЬ ПРОЕЗЖУЮ ЧАСТЬ?

00:30

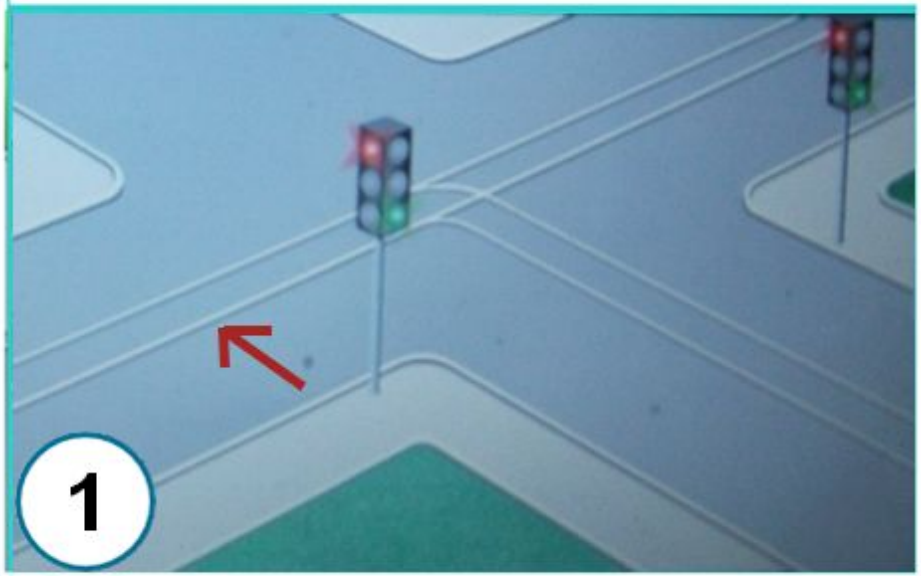

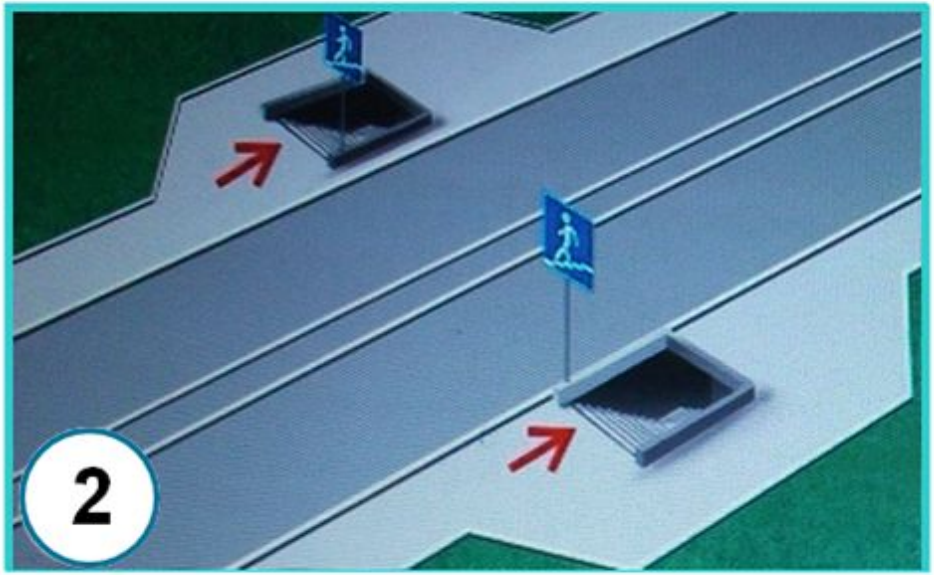

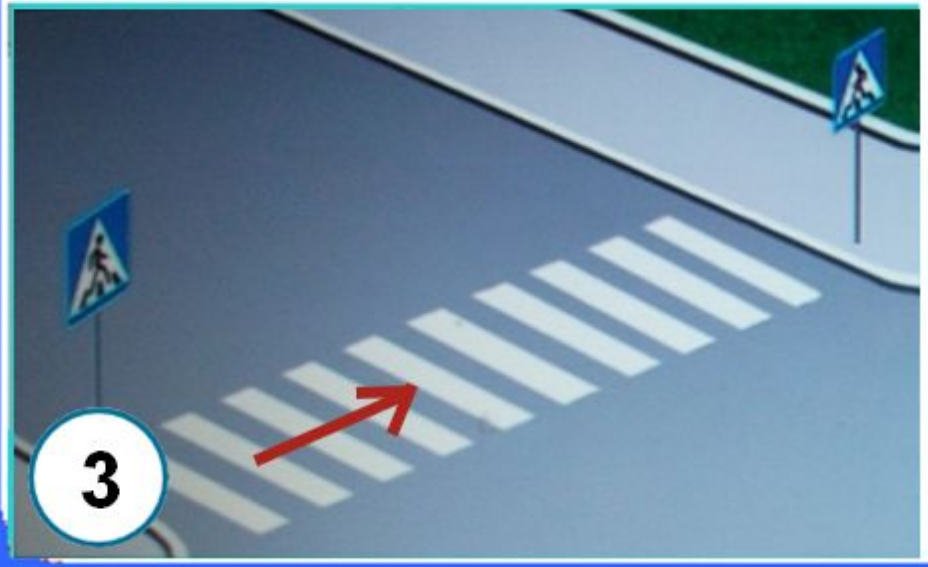

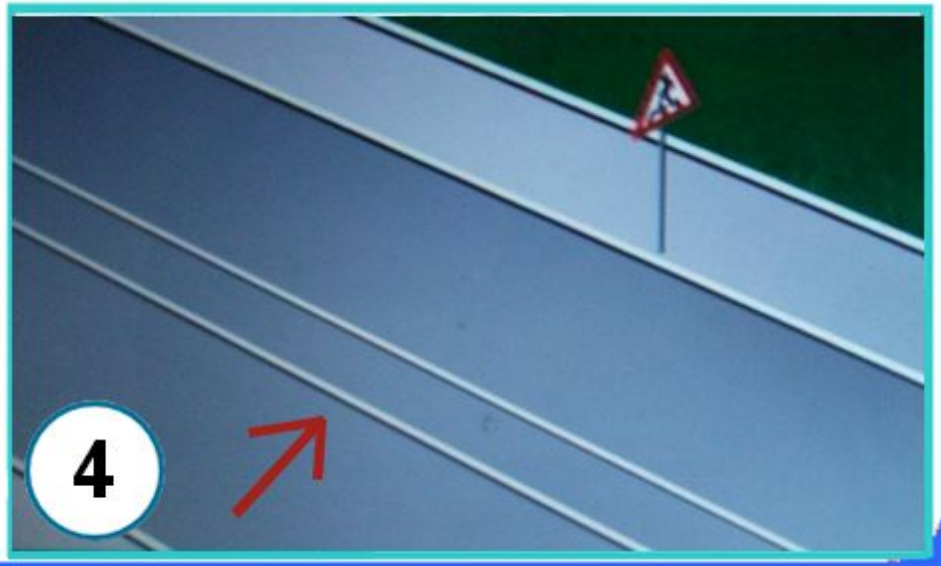

Вопрос № 18.

ВОПРОС № 18

КАК ВЫ ПОВЕДЕТЕ СЕБЯ В ДАННОЙ СИТУАЦИИ?

00:15

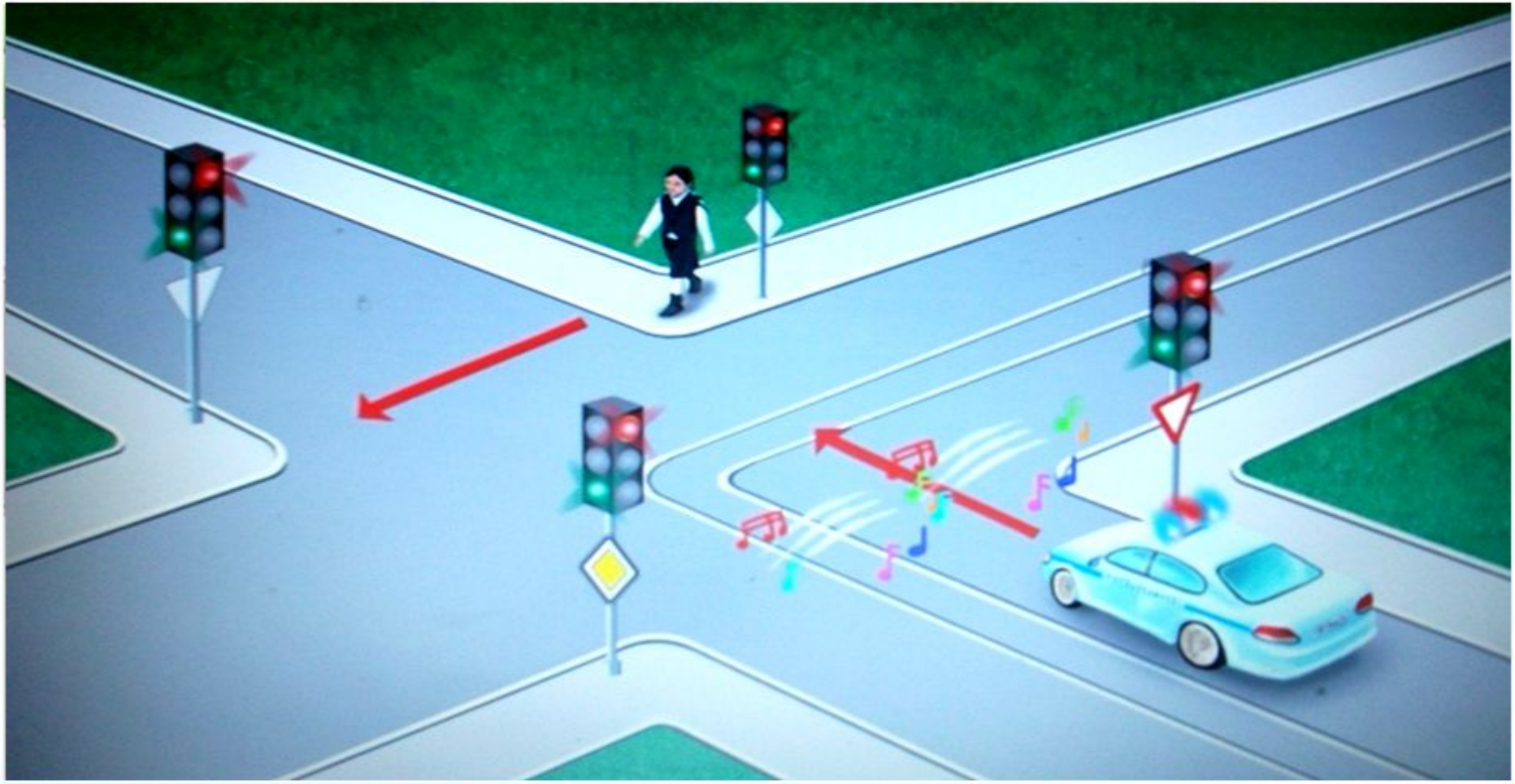

Варианты ответа :

1) Перейду дорогу первым
2) Уступлю дорогу автомобилю

Вопрос № 19.

ВОПРОС № 19

УКАЖИТЕ ДОРОЖНЫЕ ЗНАКИ У КОТОРЫХ ГРУППЫ ПРИНАДЛЕЖНОСТИ ОБОЗНАЧЕНЫ НЕВЕРНО

00:30

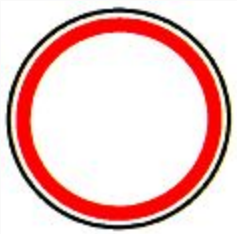

1 Запрещающие знаки

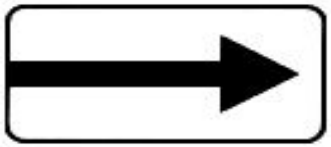

2 Знаки сервиса

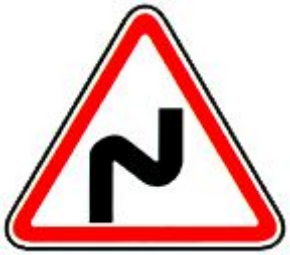

3 Предупреждающие знаки

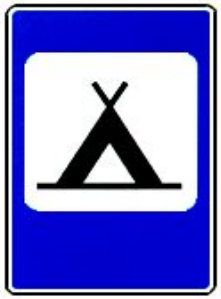

4 Знаки дополнительной информации

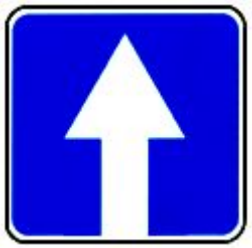

5 Знаки особых предписаний

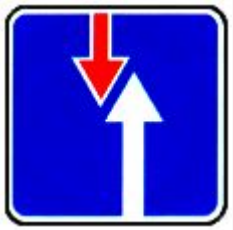

6 Предписывающие знаки

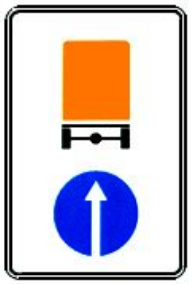

7 Знаки приоритета

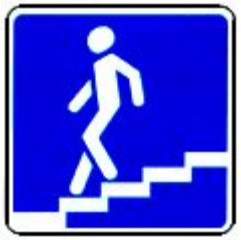

8 Информационные знаки

Вопрос № 20.

ВОПРОС № 20

ВЫБЕРИТЕ ТЕ ДОРОЖНЫЕ ЗНАКИ, КОТОРЫЕ ОТНОСЯТСЯ К ГРУППЕ ЗНАКОВ ОСОБОГО ПРЕДПИСАНИЯ.

00:30

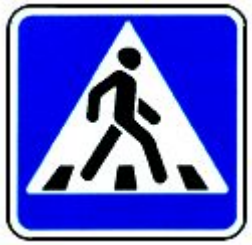

1

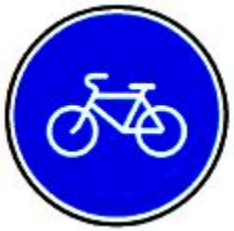

2

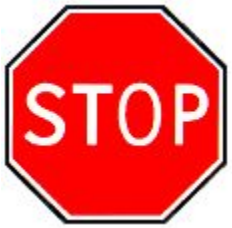

3

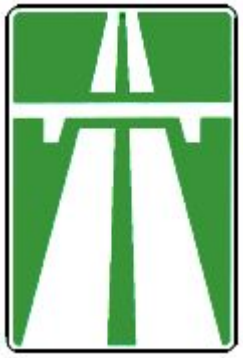

4

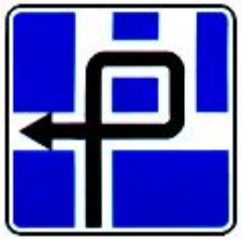

5

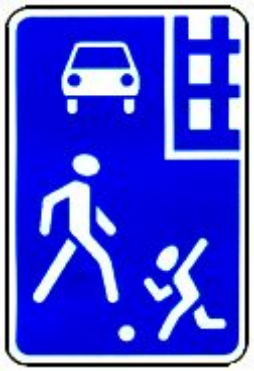

6

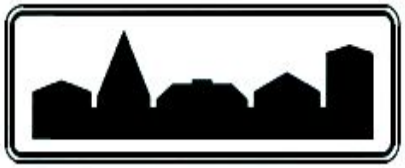

7

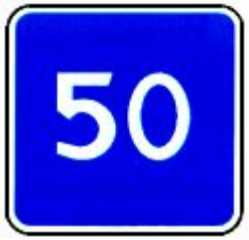

8

Конец задания

Ответы

1. 3
2. 1
3. 3
4. 2, 1, 3
5. 3
6. 1
7. 1 / 2
8. 1 / 3
9. 2 / 4
10. 2 / 4
11. 1 / 4 / 6
12. 4 / 5
13. 2 / 3 / 5
14. 1
15. 2 / 4 / 5
16. 1
17. 4
18. 2
19. 2 / 4 / 6 / 7
20. 1 / 4 / 6 / 7