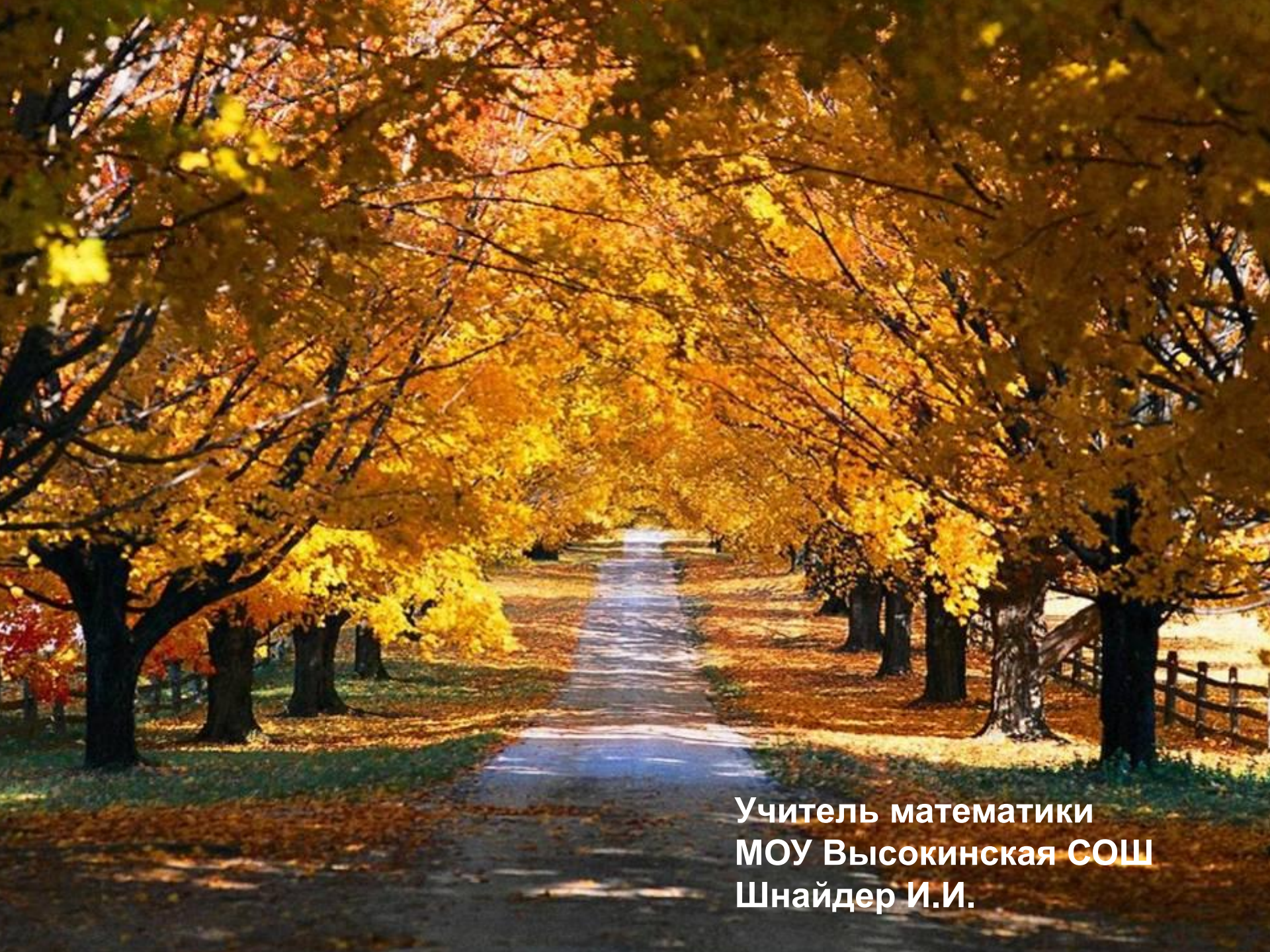

Учитель математики
МОУ Высокинская СОШ
Шнайдер И.И.

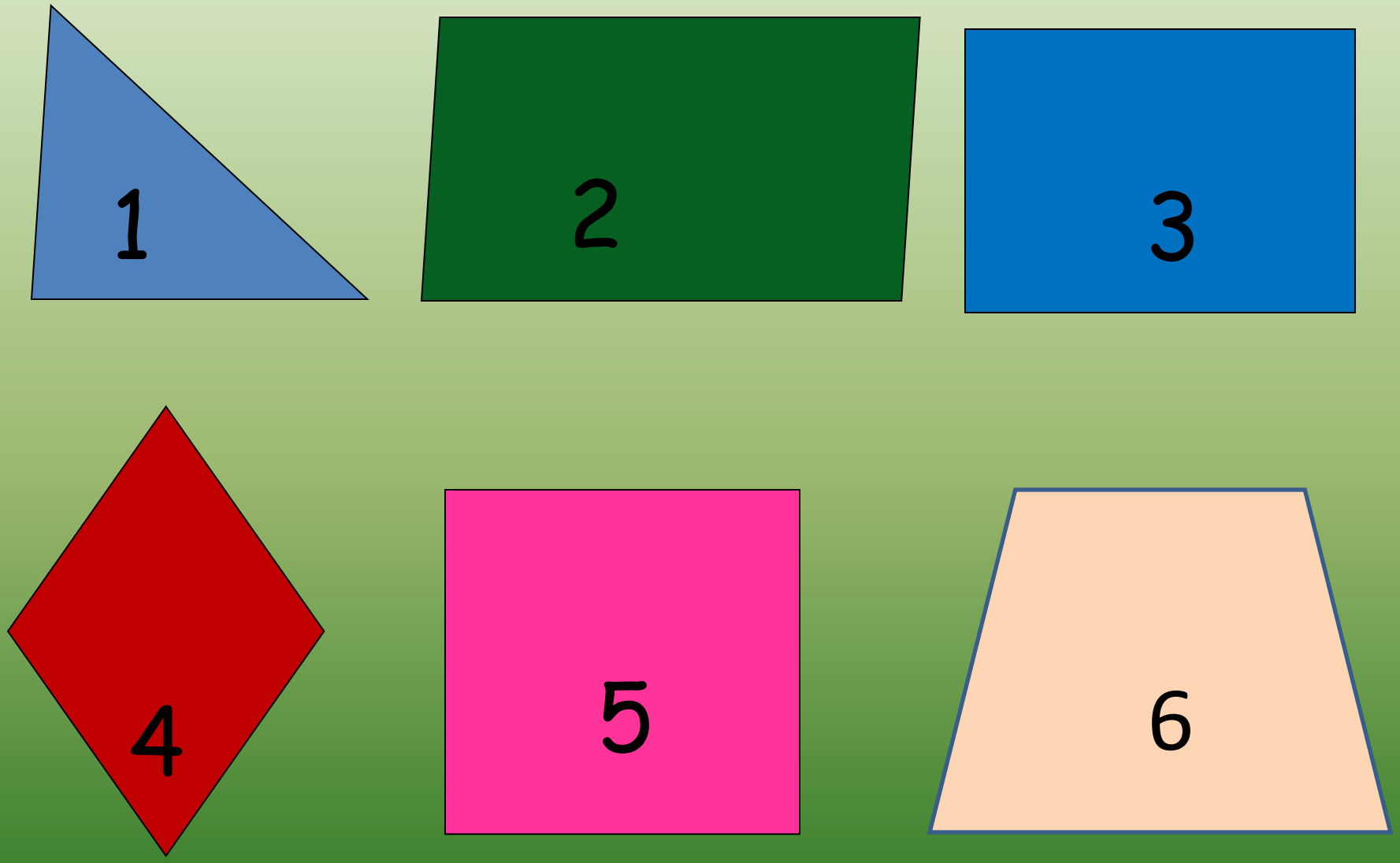
1
2
3
4
5
6

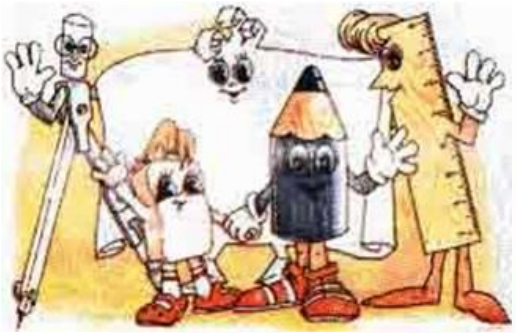

Площадь многоугольника

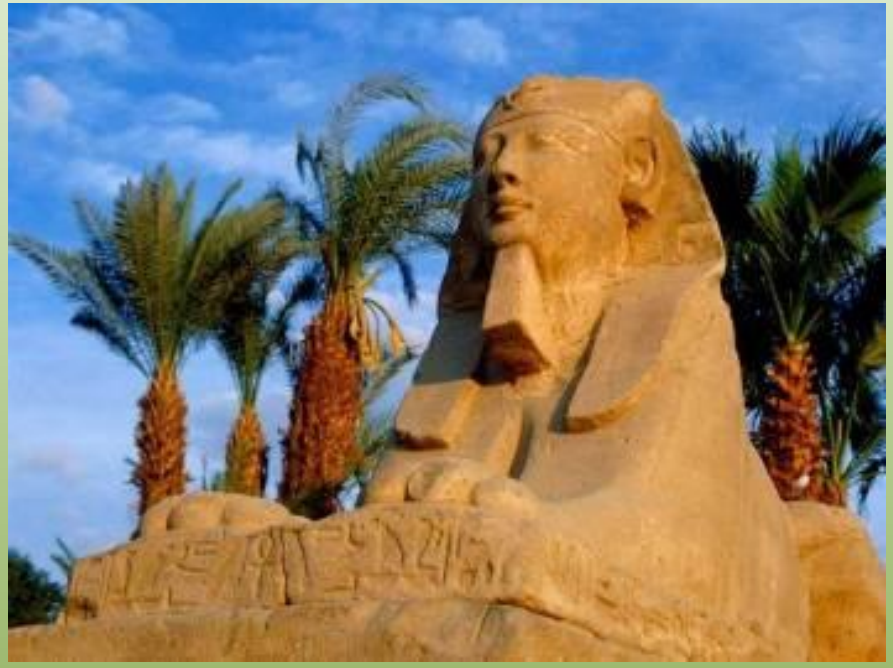

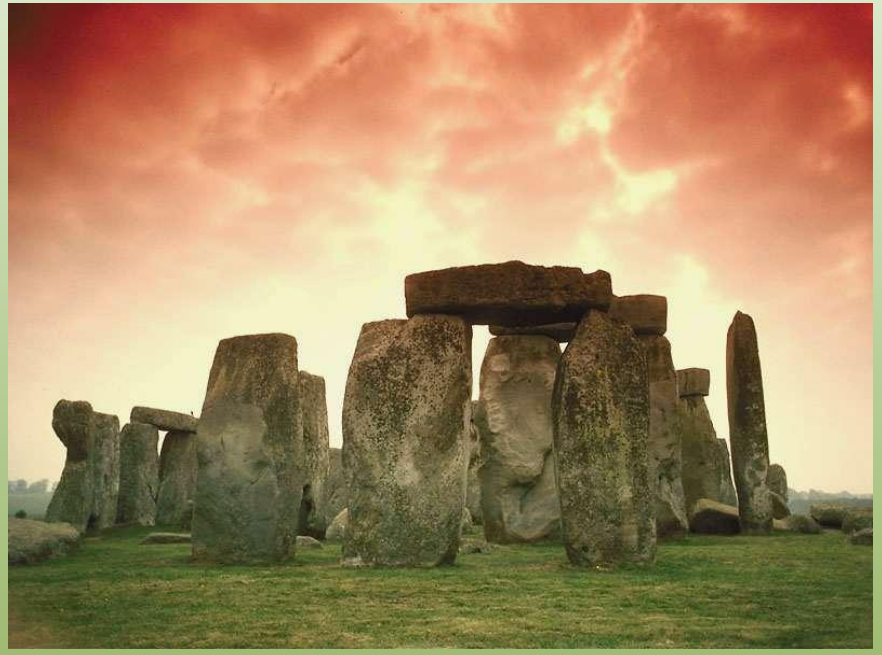

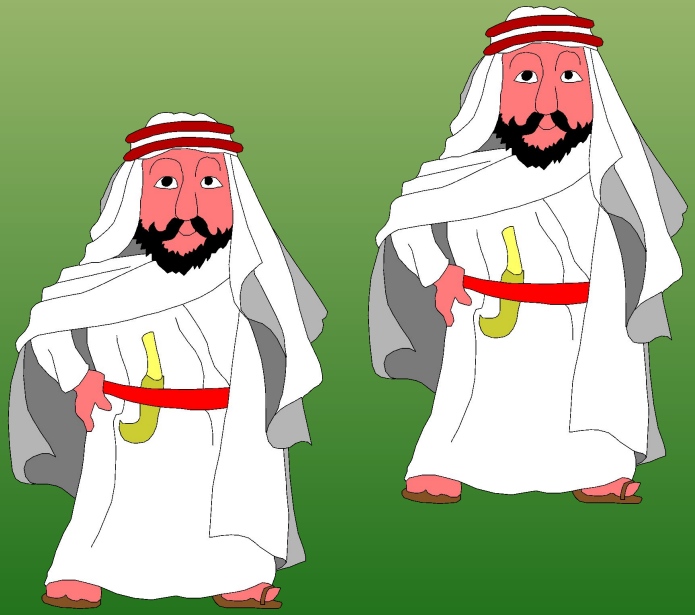

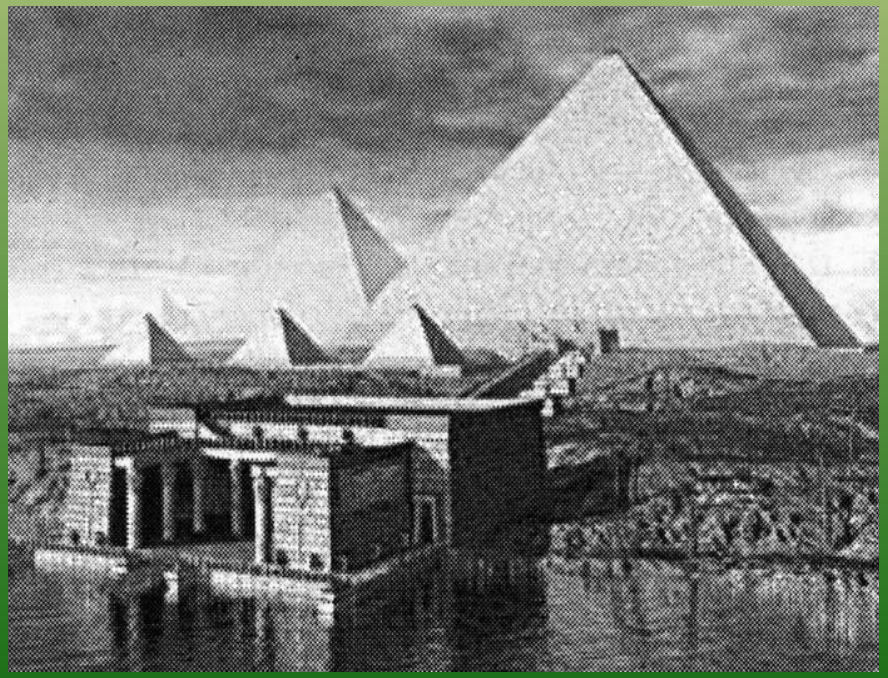

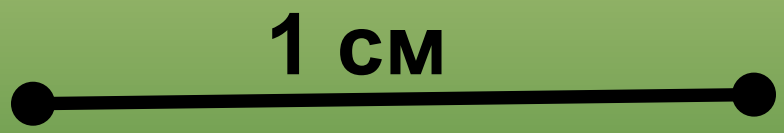
1 см

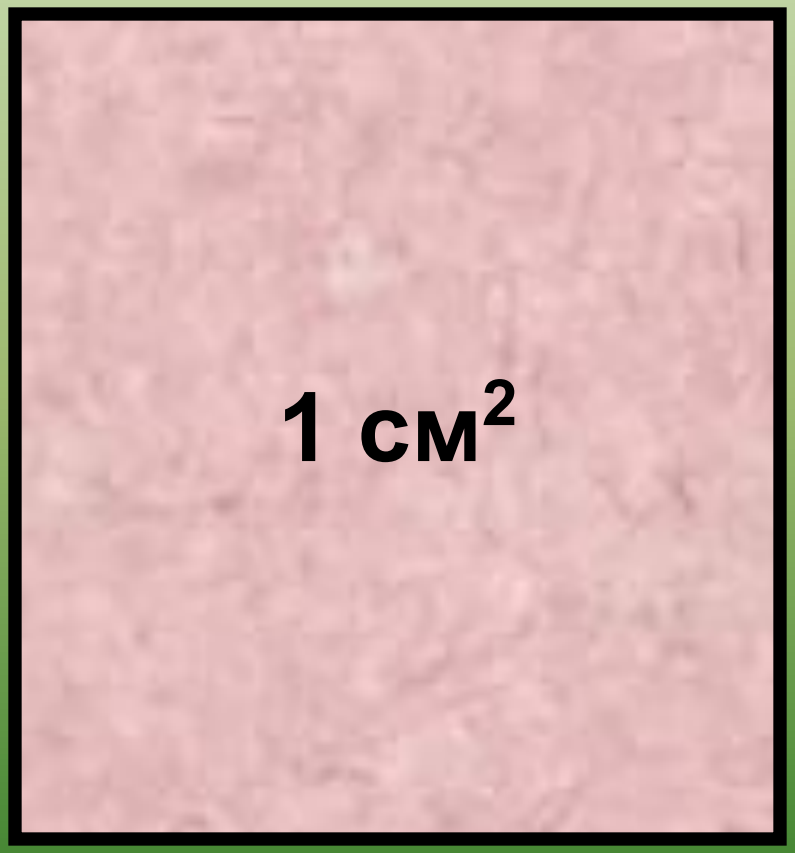
1 см^2

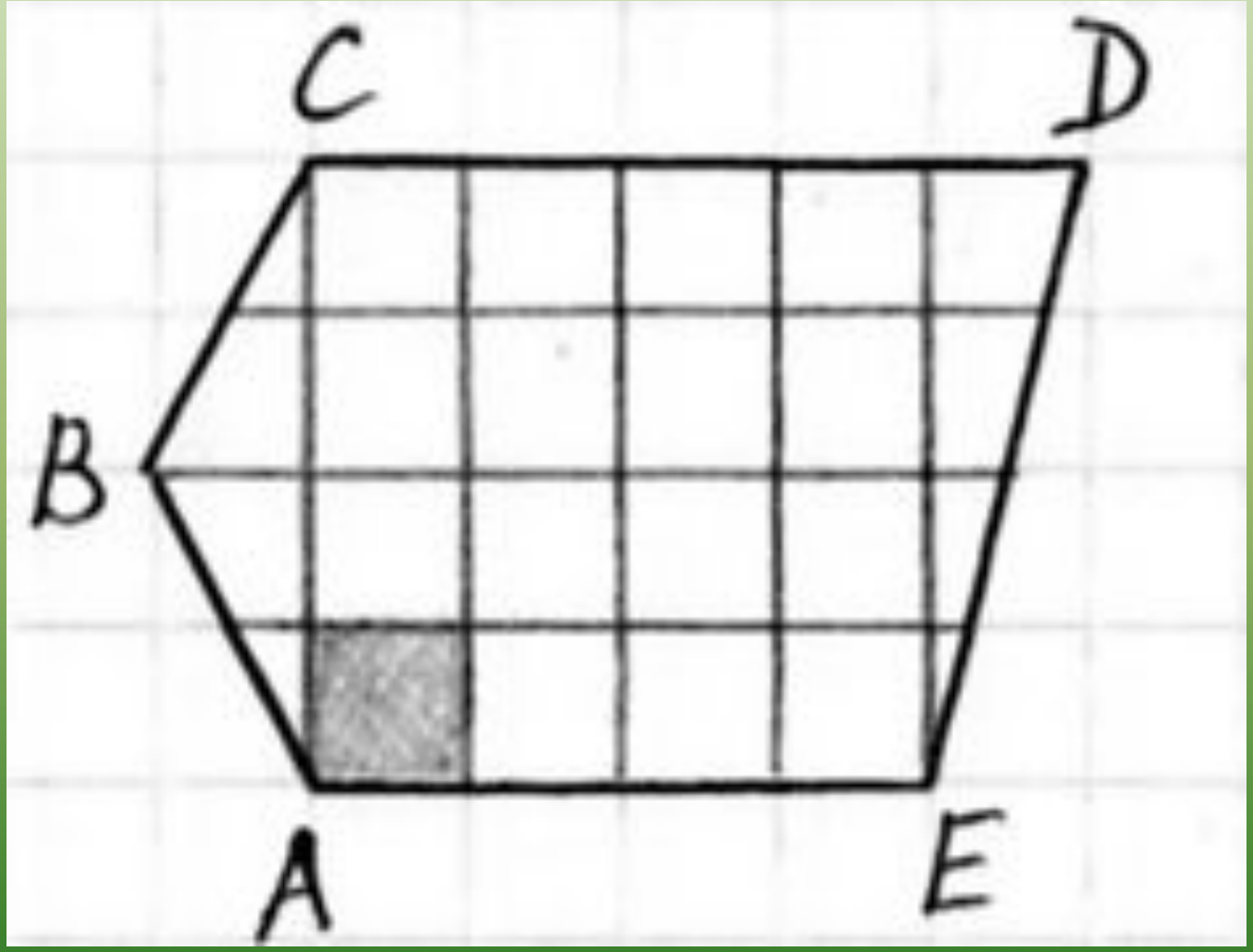
C
D
B
A
E

Какой участок больше?

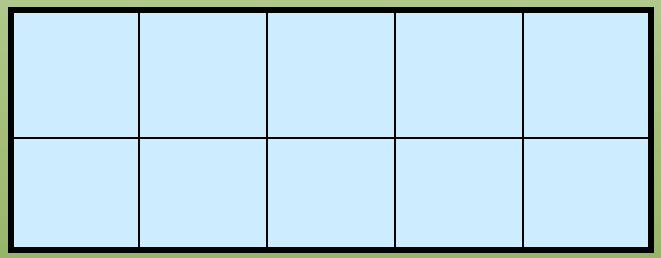

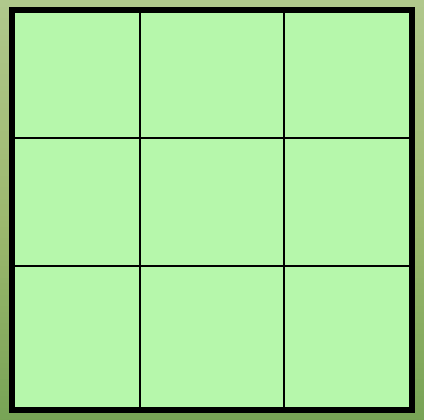

Равные многоугольники имеют равные площади

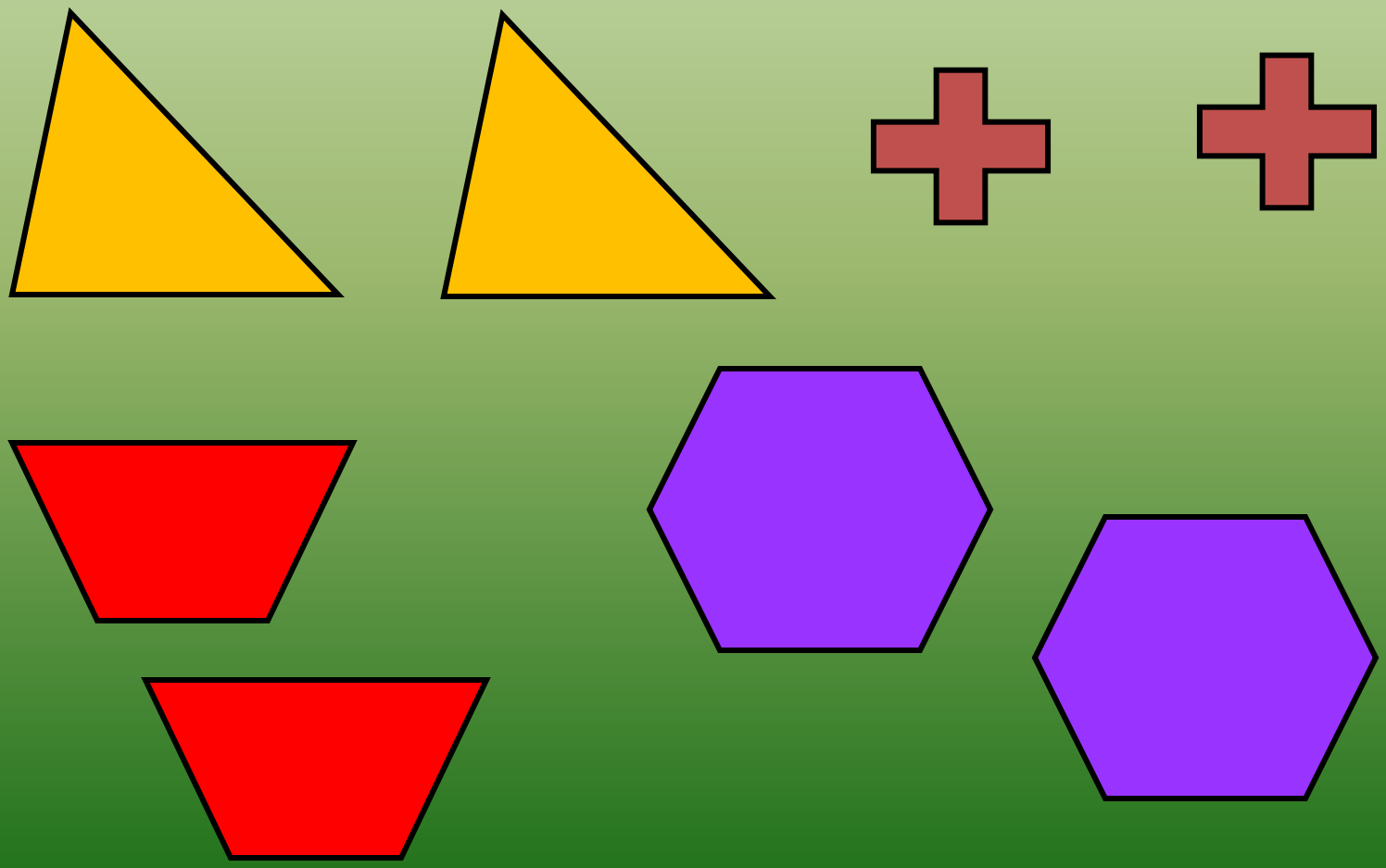

1.

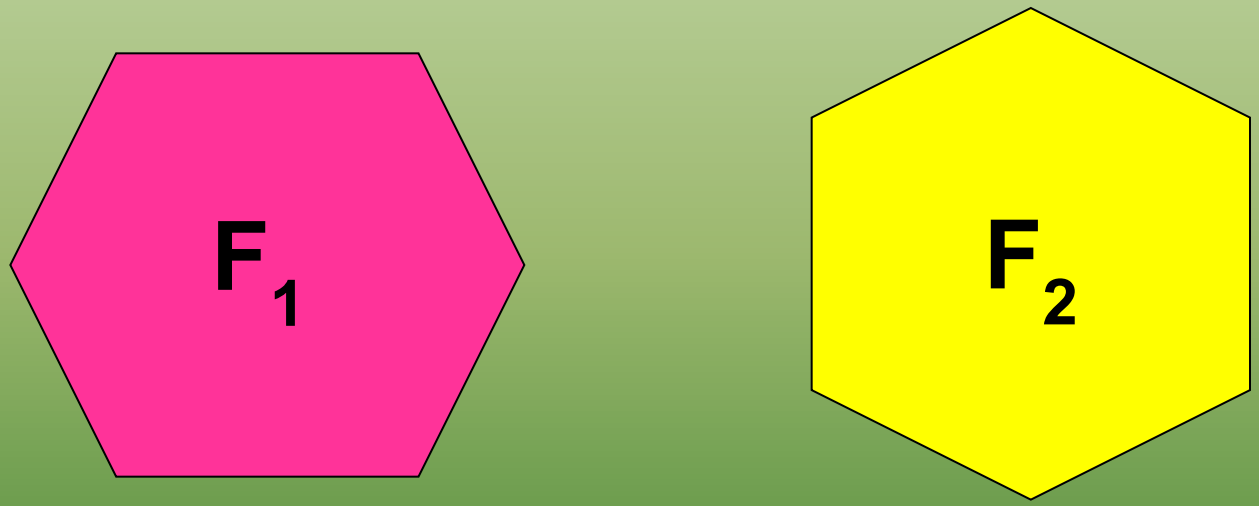

Равные многоугольники имеют равные площади.

Если $F_1 = F_2$, то $S_{F1} = S_{F2}$

2.

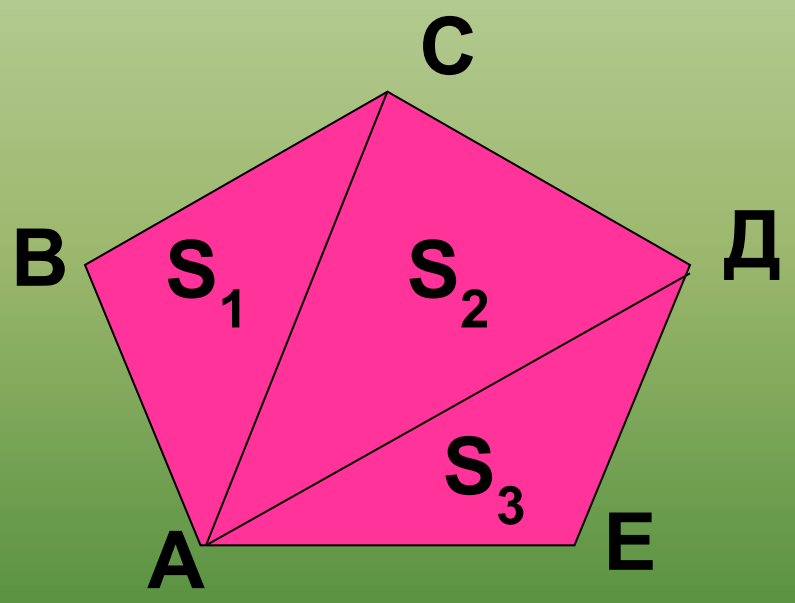

Если многоугольник состоит из нескольких многоугольников, то его площадь равна сумме площадей этих многоугольников.

$$S_{АВСДЕ} = S_1 + S_2 + S_3$$

3.

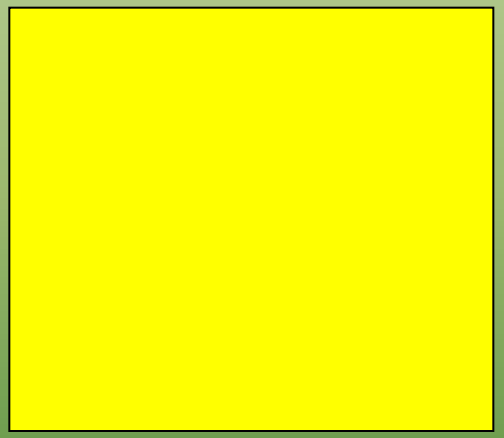

Площадь квадрата равна квадрату его стороны.

a

$$S_{кв} = a^2$$

Свойства площадей

- **Равные многоугольники имеют равные площади.**
- **Если многоугольник состоит из нескольких многоугольников, то его площадь равна сумме площадей этих многоугольников.**
- **Площадь квадрата равна квадрату его стороны.**

Ум заключается не только в знании, но и в умении приложить знание на деле.

Аристотель

1.

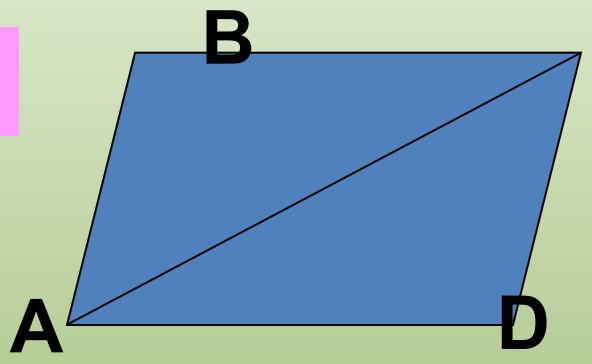

С Дано: ABCD – параллел-м

$S_{ABCD} = Q$

Найти: S_{ABC} и S_{ADC}

2.

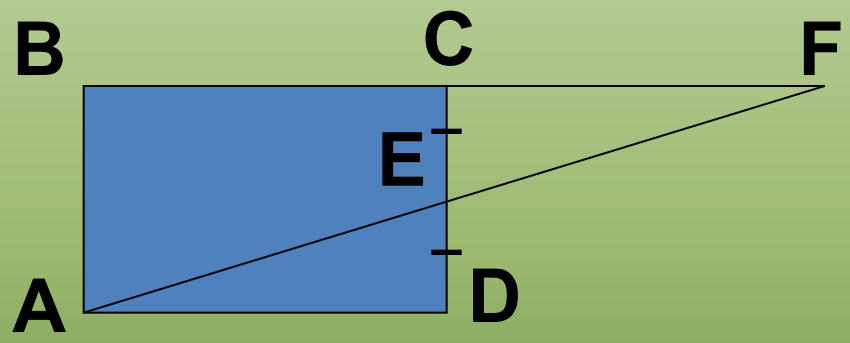

Дано: ABCD – прям.,

$S_{ABCD} = Q$, CE=ED

Найти: S_{ABF}

3.

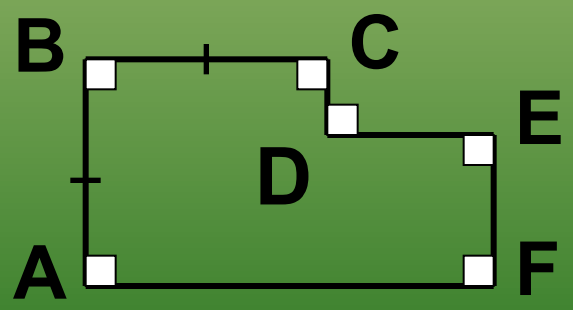

Дано: AB=BC=3,

AF=5, EF=2

Найти: S_{ABCDEF}

Решаем задачу № 447

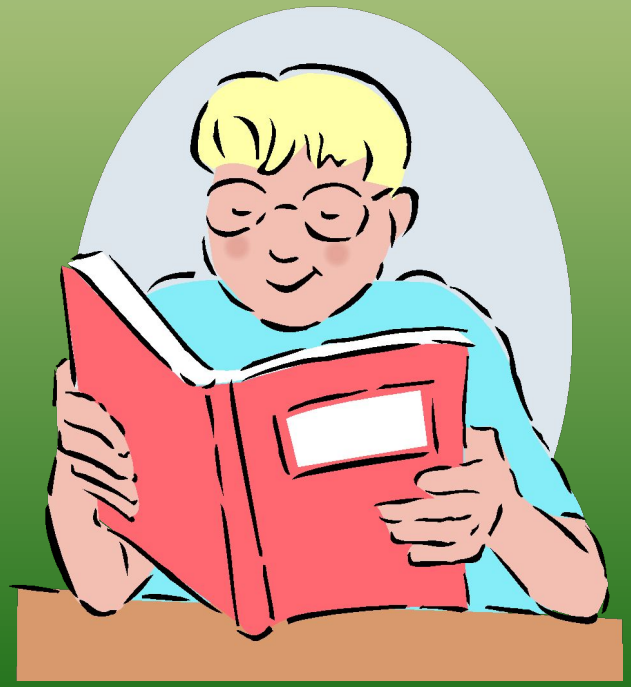

Самостоятельная работа

1. а) квадрат, площадь которого выражается числом 4;

б) прямоугольник, отличный от квадрата, площадь которого выражается числом 4;

в) треугольник, площадь которого выражается числом 2.

2.

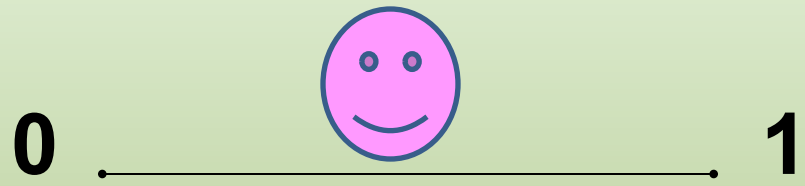

S – площадь квадрата, а – сторона квадрата. Найдите a_1, a_2, S_1, S_2.

a	4	a_1	$2/3$	a_2
S	S_1	25	S_2	1,96

Домашнее задание: **п. 48, 49*(самост.), вопр. 1,2**

№ 448, 449(а,б),450 (а,б)

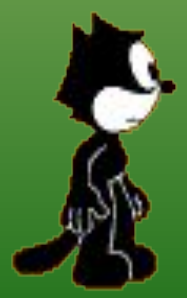

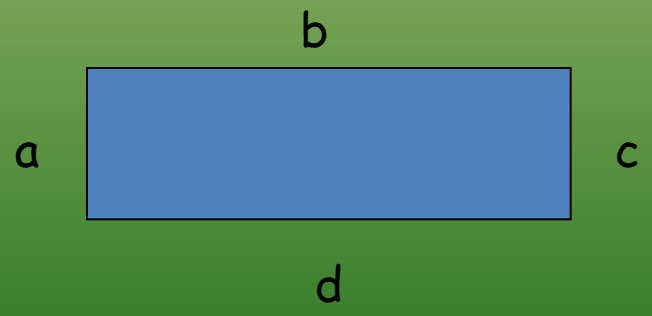

Доказать, что египетская формула S=[(a+c)/2]*[(b+d)/2] для вычисления площади четырехугольника верна для прямоугольника.

Благодарю за внимание!