РАЗНООБРАЗИЕ РАСТЕНИЙ.

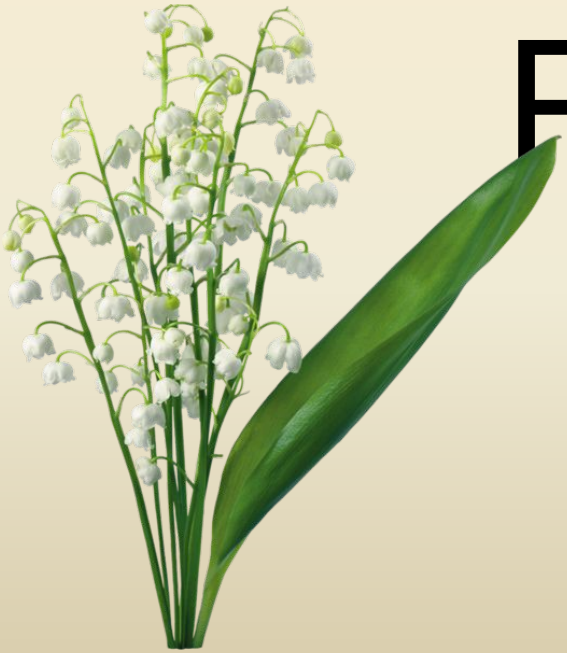

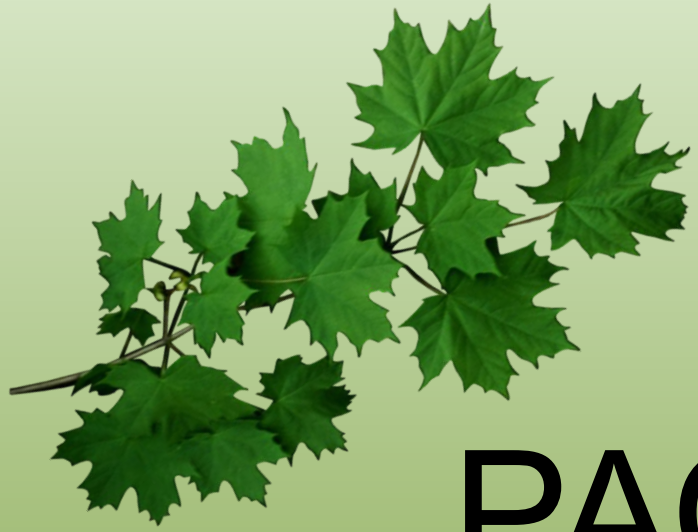

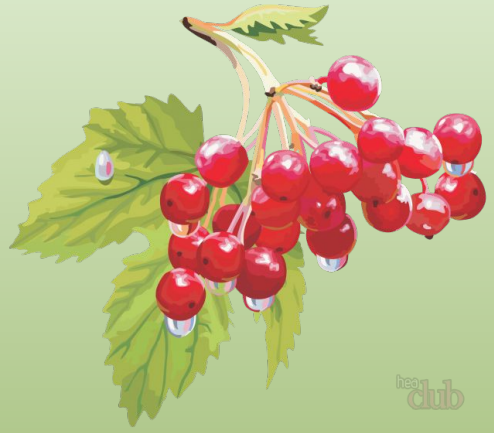

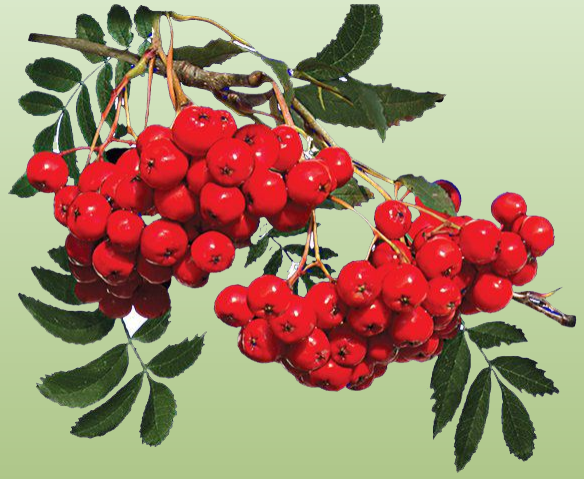

РАСТЕНИЯ – ЗЕЛЁНАЯ ОДЕЖДА ЗЕМЛИ.

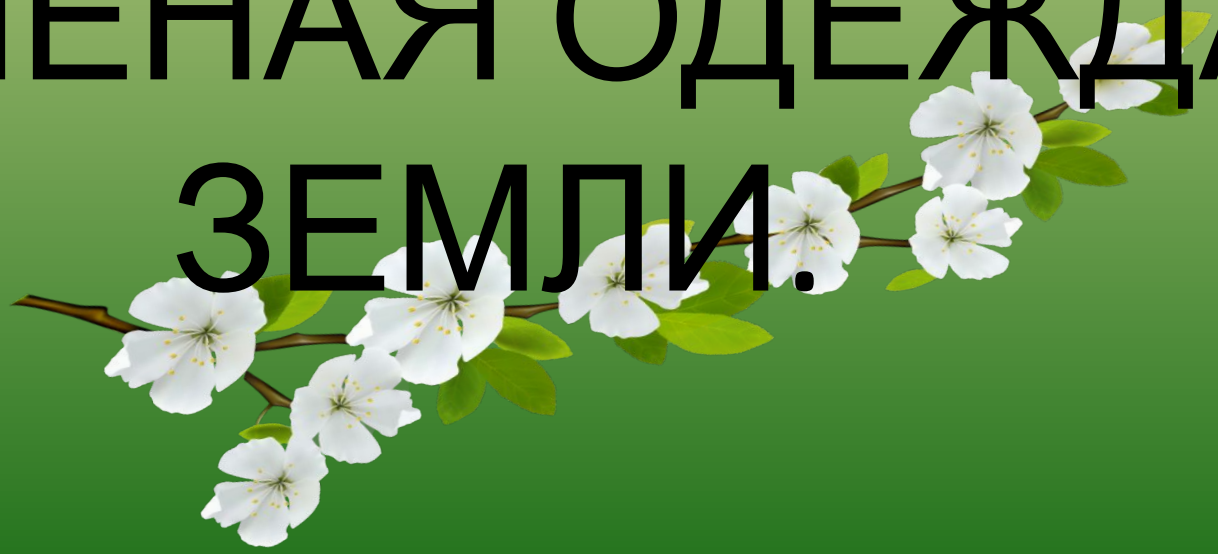

Ботаника – наука о растениях.

Царство растений.

1. Водоросли.

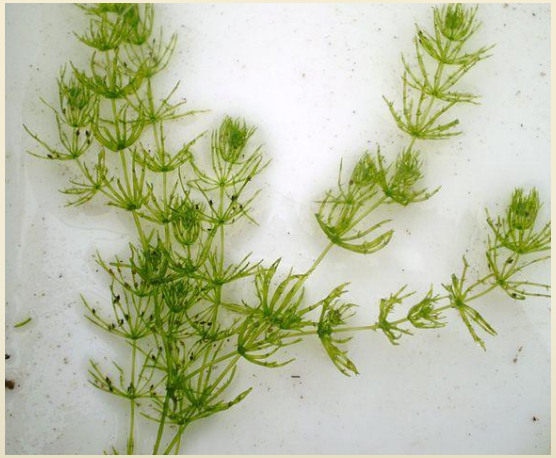

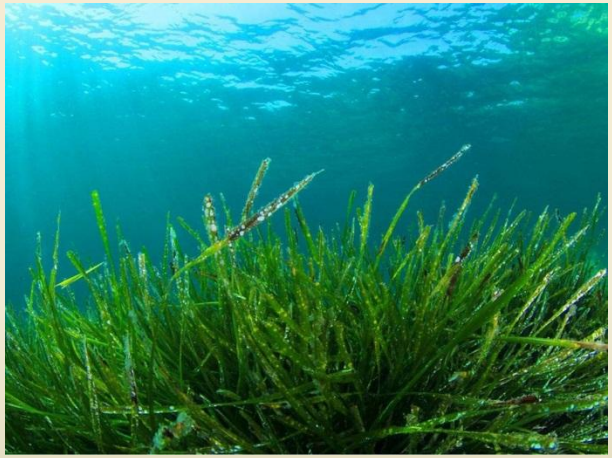

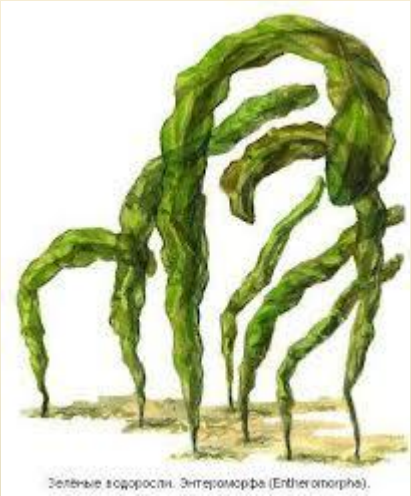

Зелёные водоросли. Энтероморфа (Enteromorpha).

Ботаника – наука о растениях.

Царство растений.

2. Мхи.

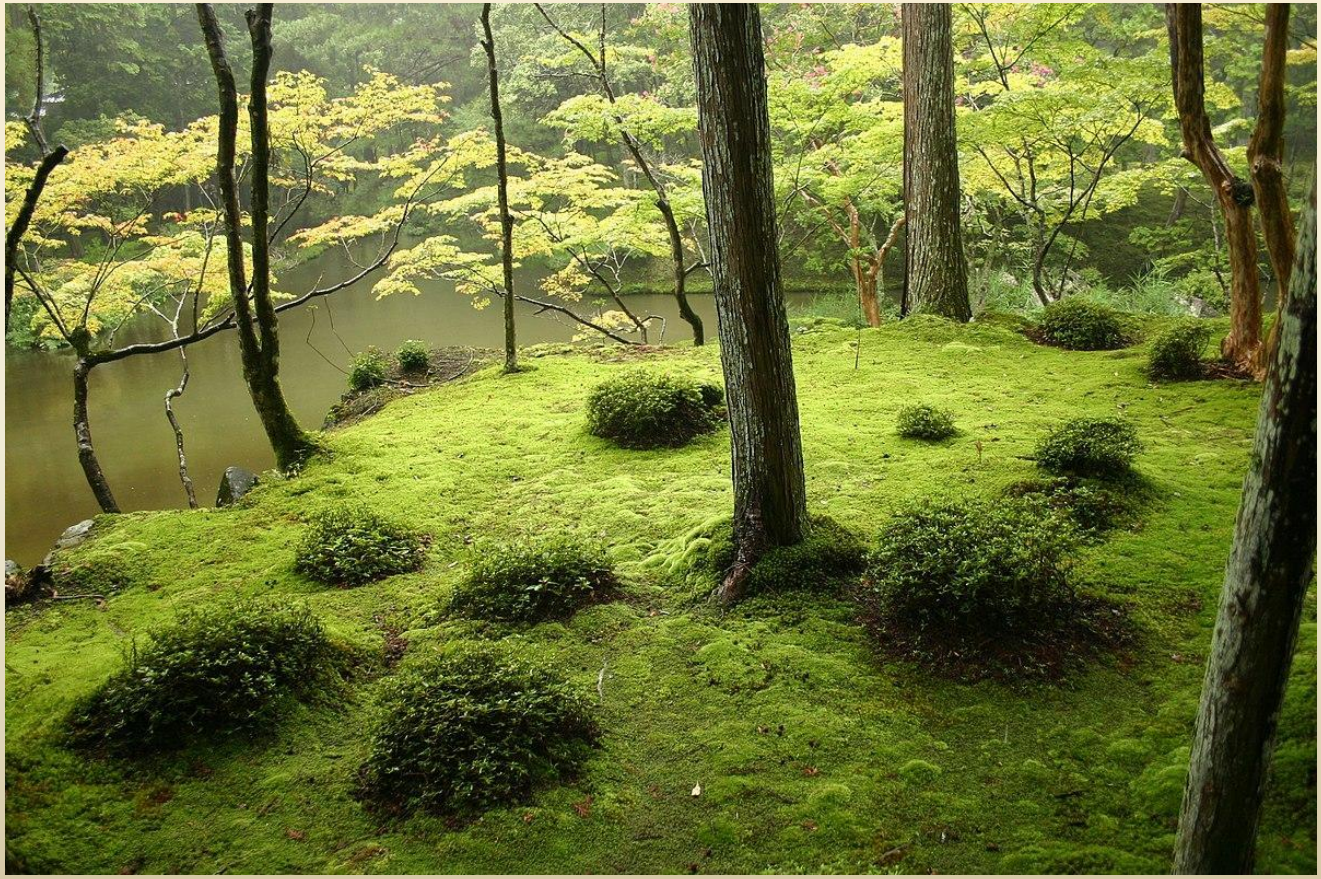

Ботаника – наука о растениях.

Царство растений

2. Мхи.

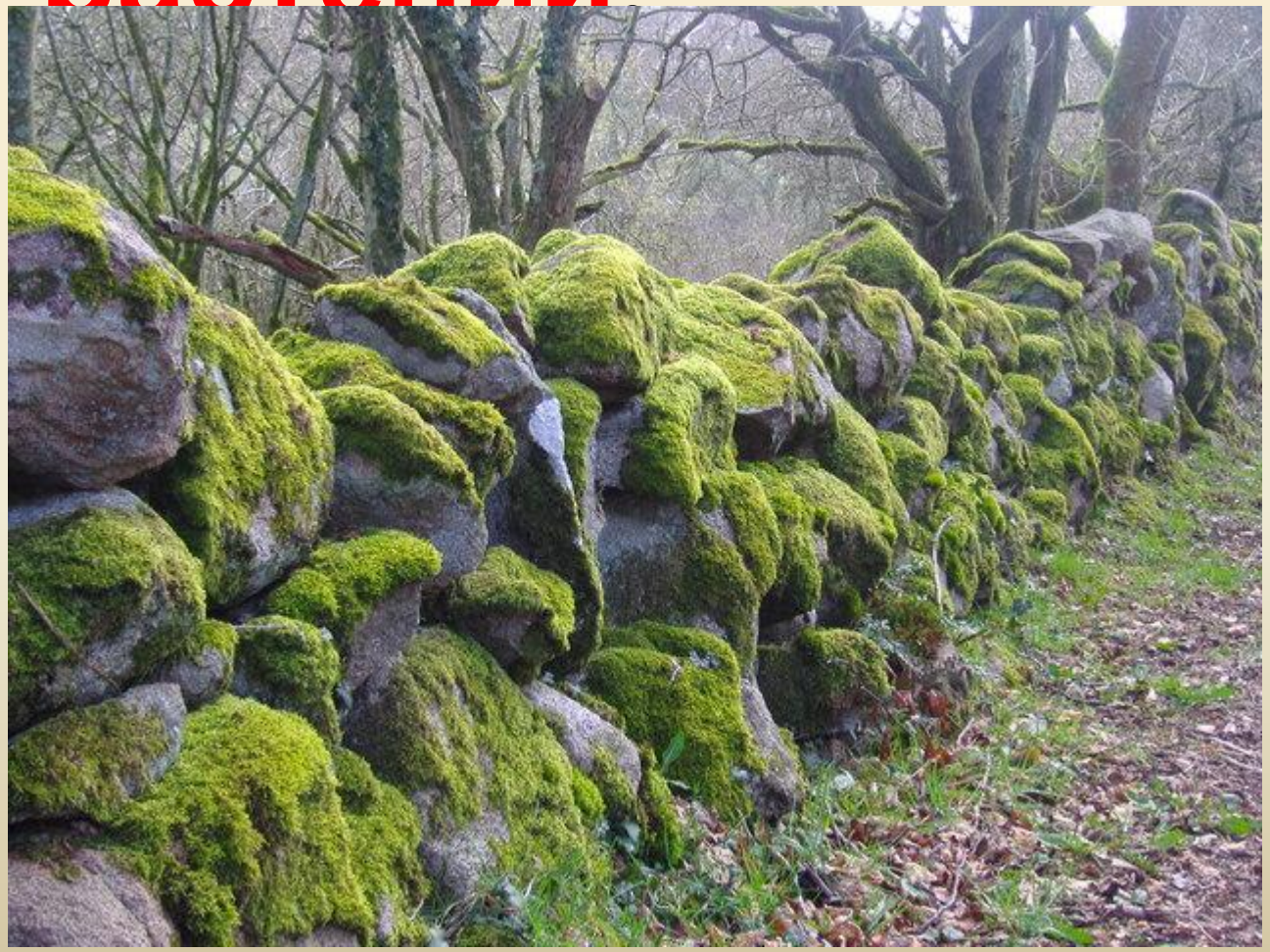

Ботаника – наука о растениях.

Царство растений.

2. Мхи.

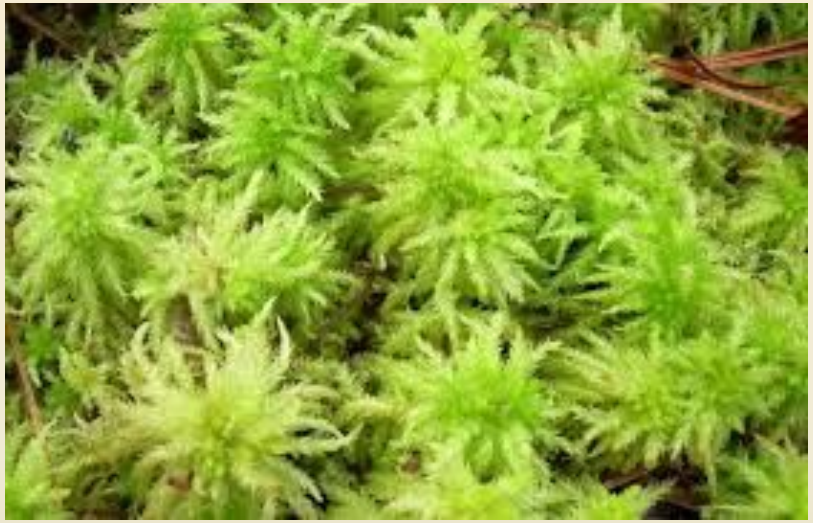

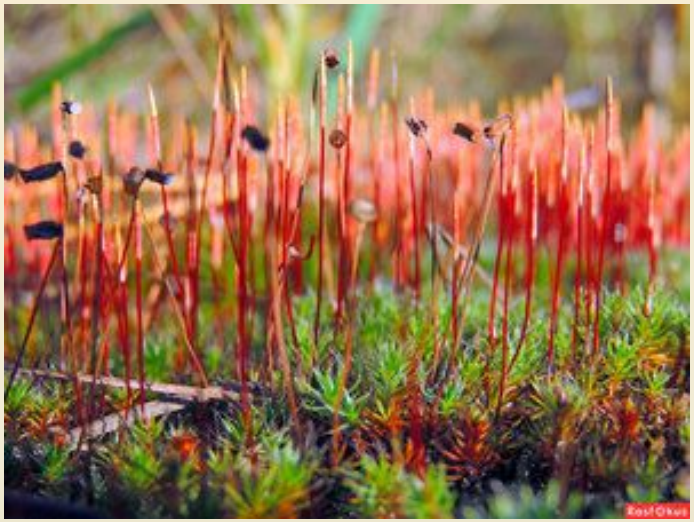

Ботаника – наука о растениях.

Царство растений.

3.

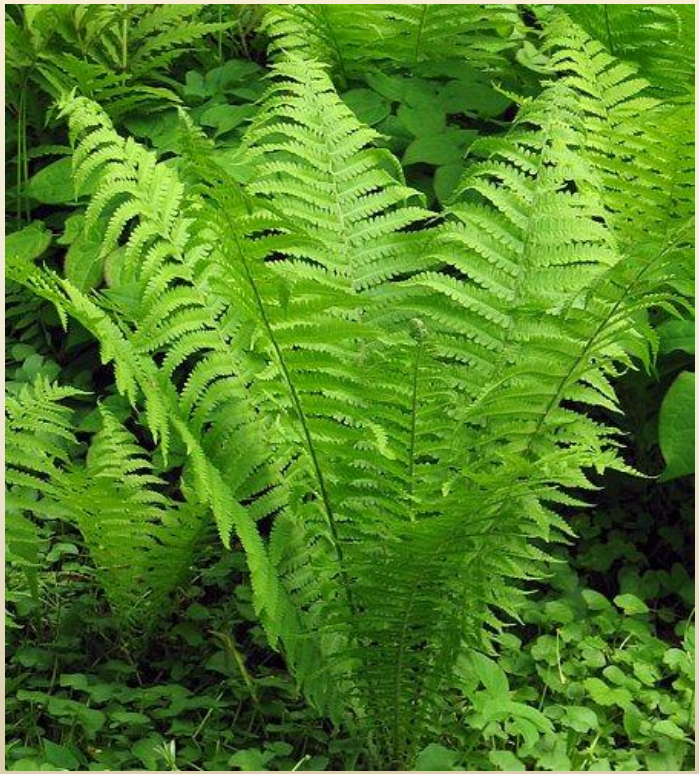

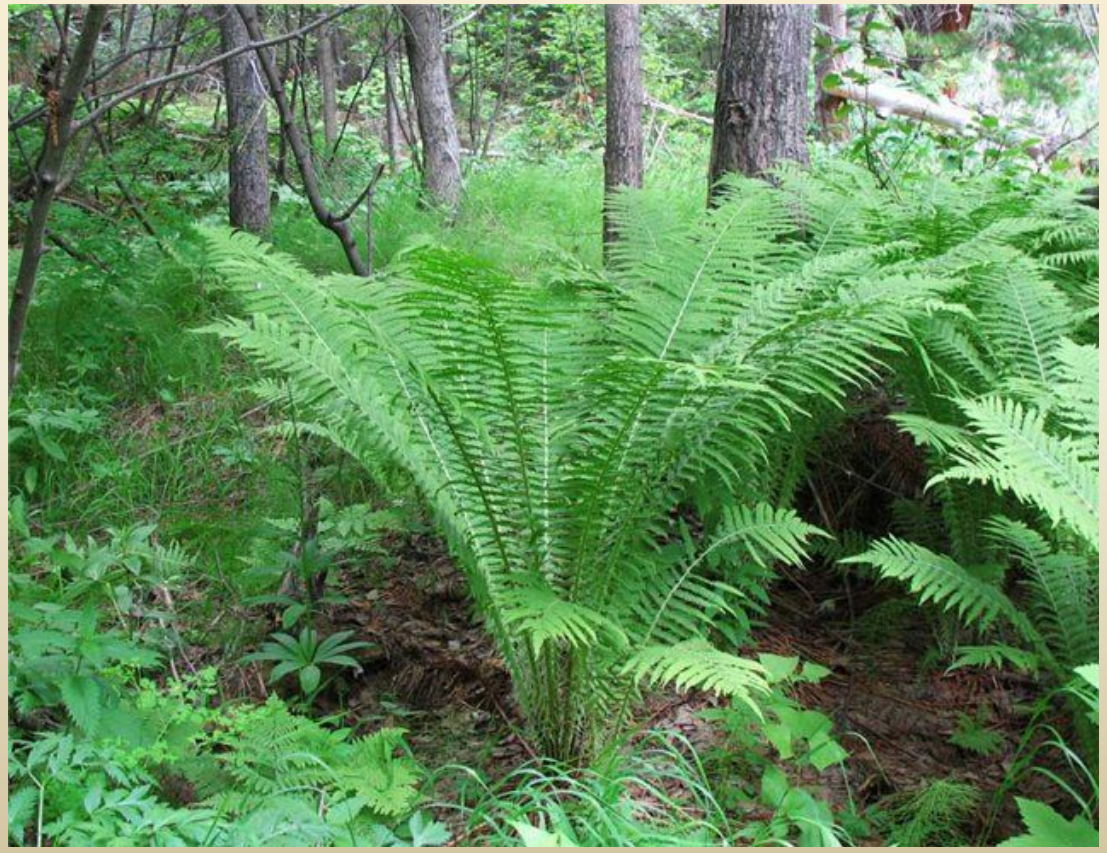

Папоротники.

Ботаника – наука о растениях.

Царство растений

4.

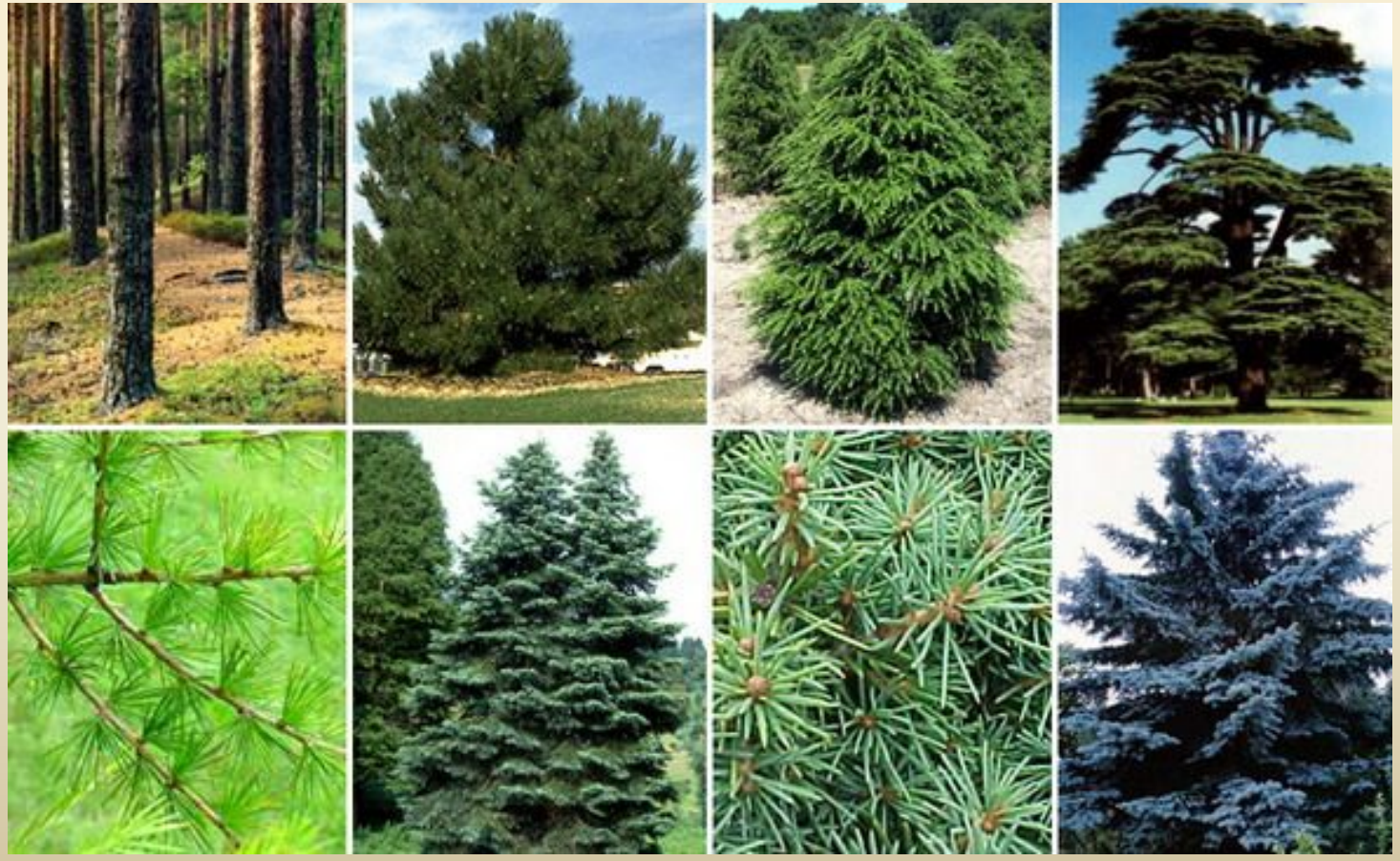

Хвойные растения.

Ботаника – наука о растениях.

Царство растений.

5.

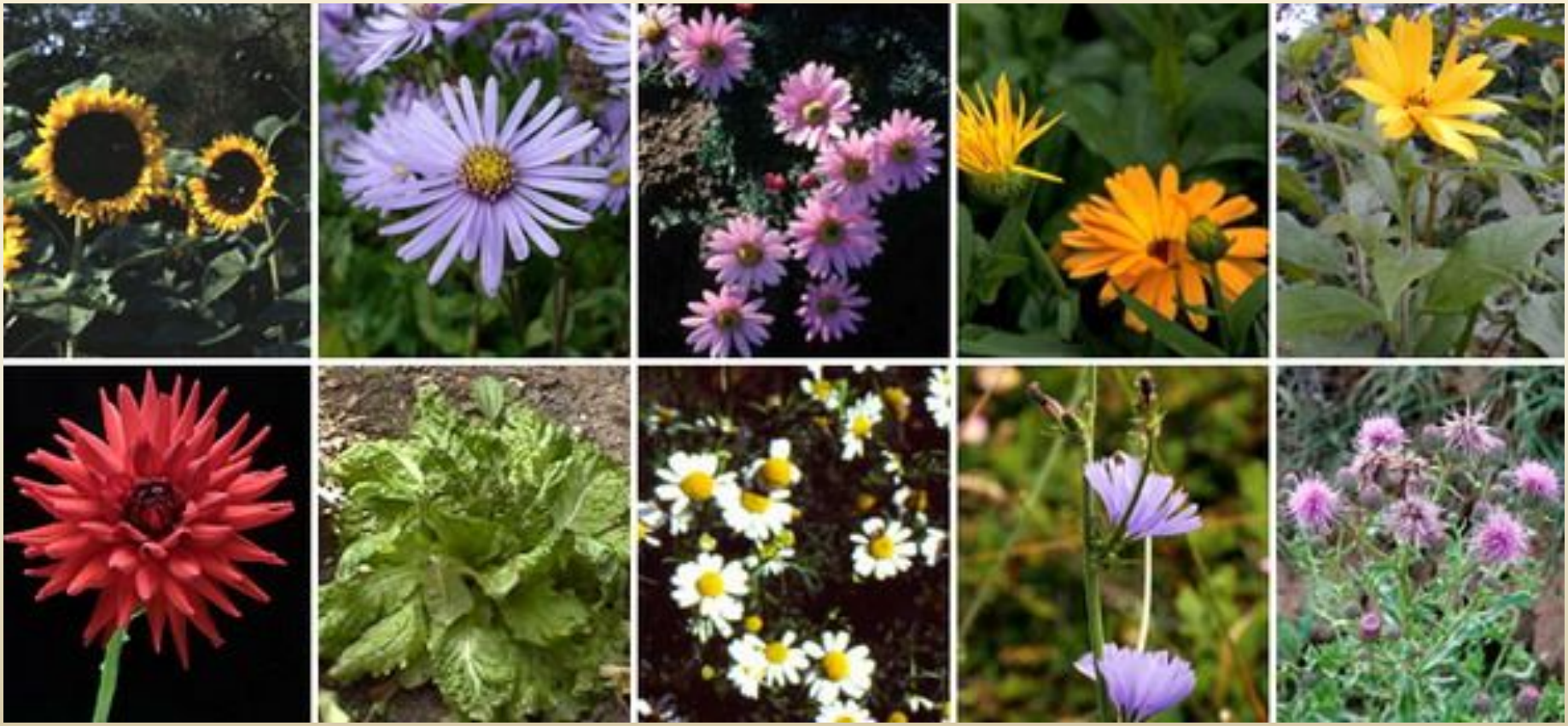

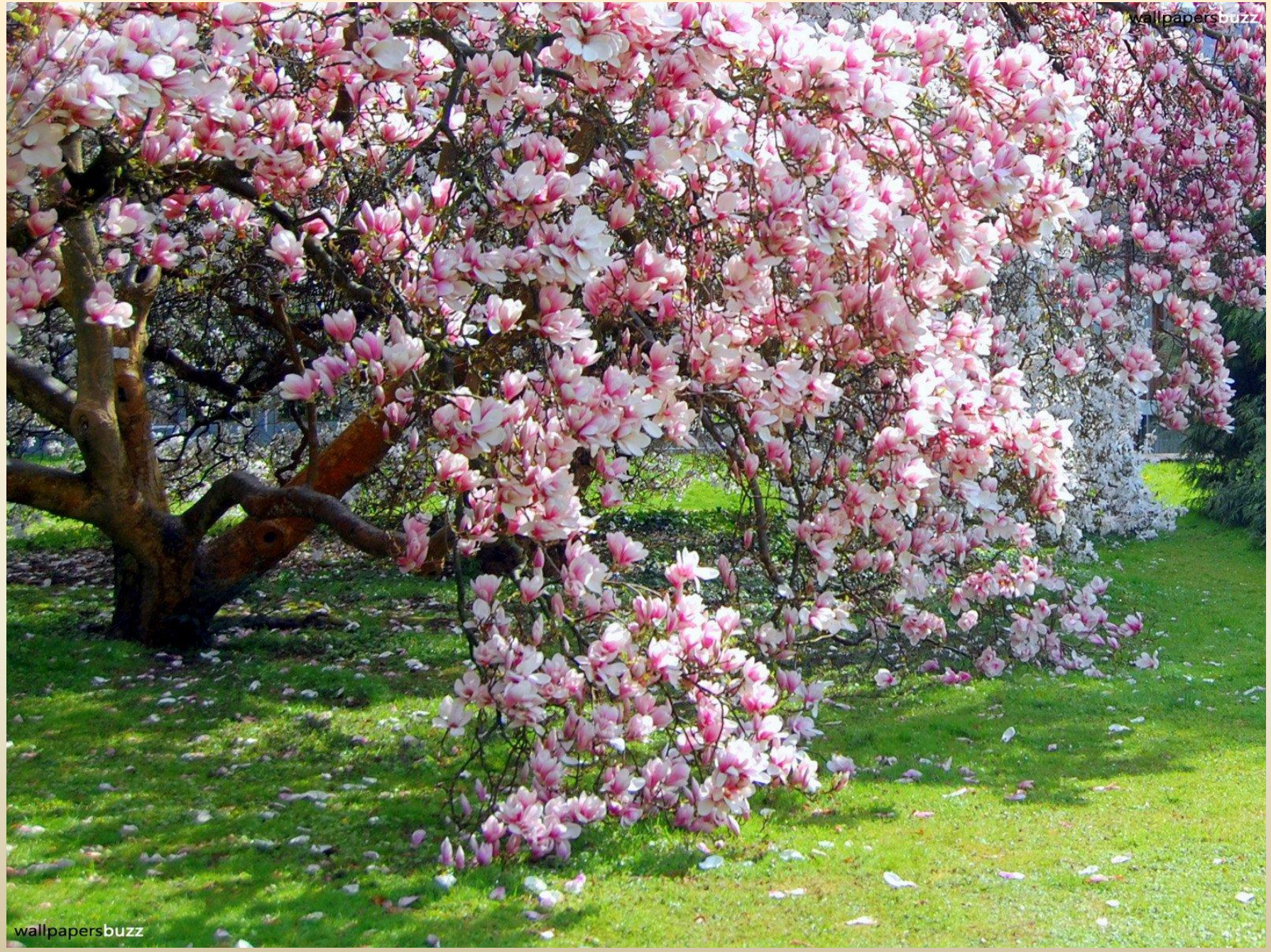

Цветковые

wallpapersbuzz
wallpapersbuzz

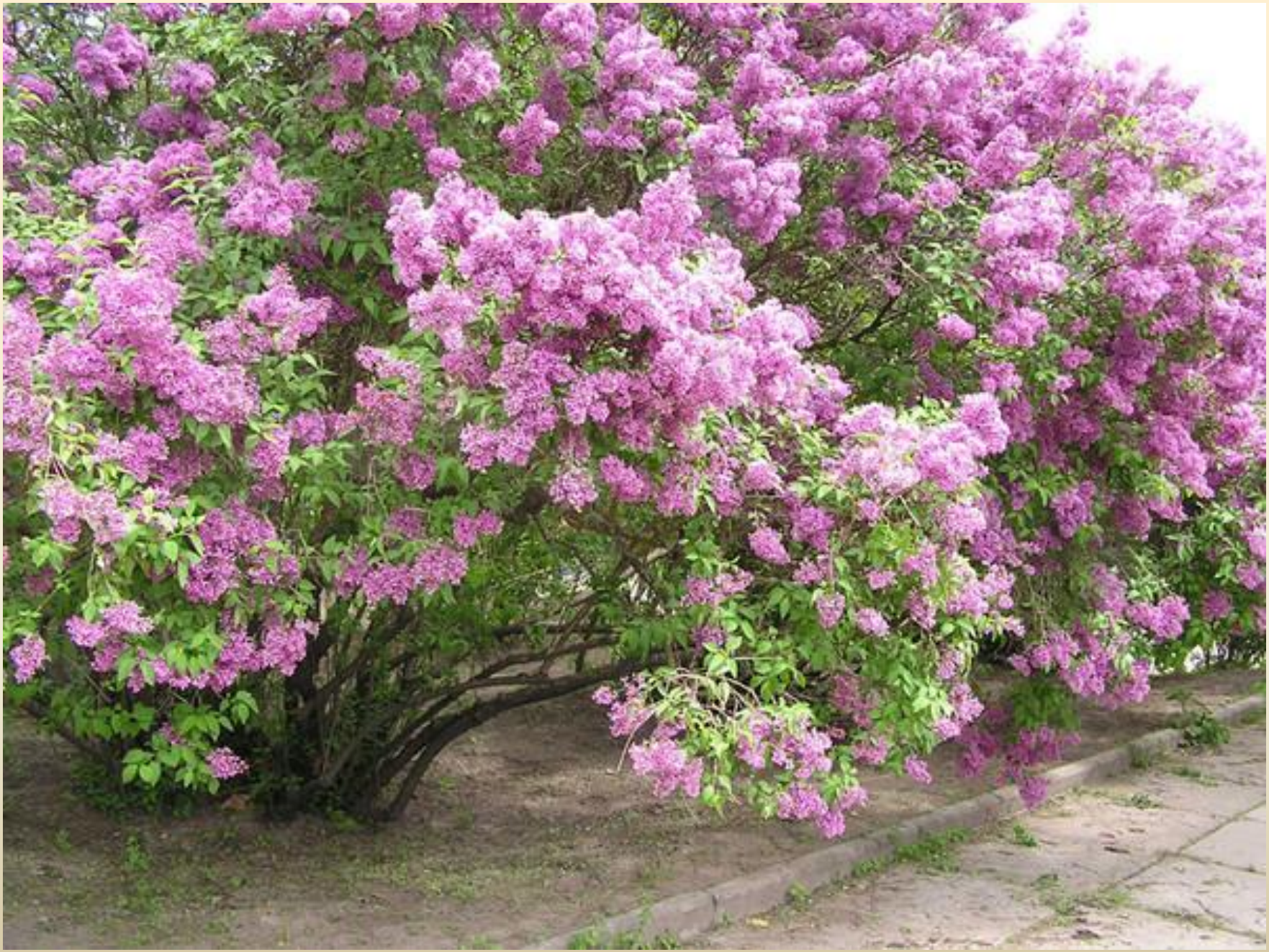

Группы растений	Части растений					Виды растений
	Корень	Стебель	Листья	Цветок	Плод с семенами	500 тысяч
1. Водоросли		+	+			100 тысяч
2. Мхи	-	+	+	-	-	27 тысяч
3. Папоротники	+	+	+	-	-	10 тысяч
4. Хвойные	+	+	+	-	-	600 видов
5. Цветковые	+	+	+	+	+	250 тысяч

Дыхание растений

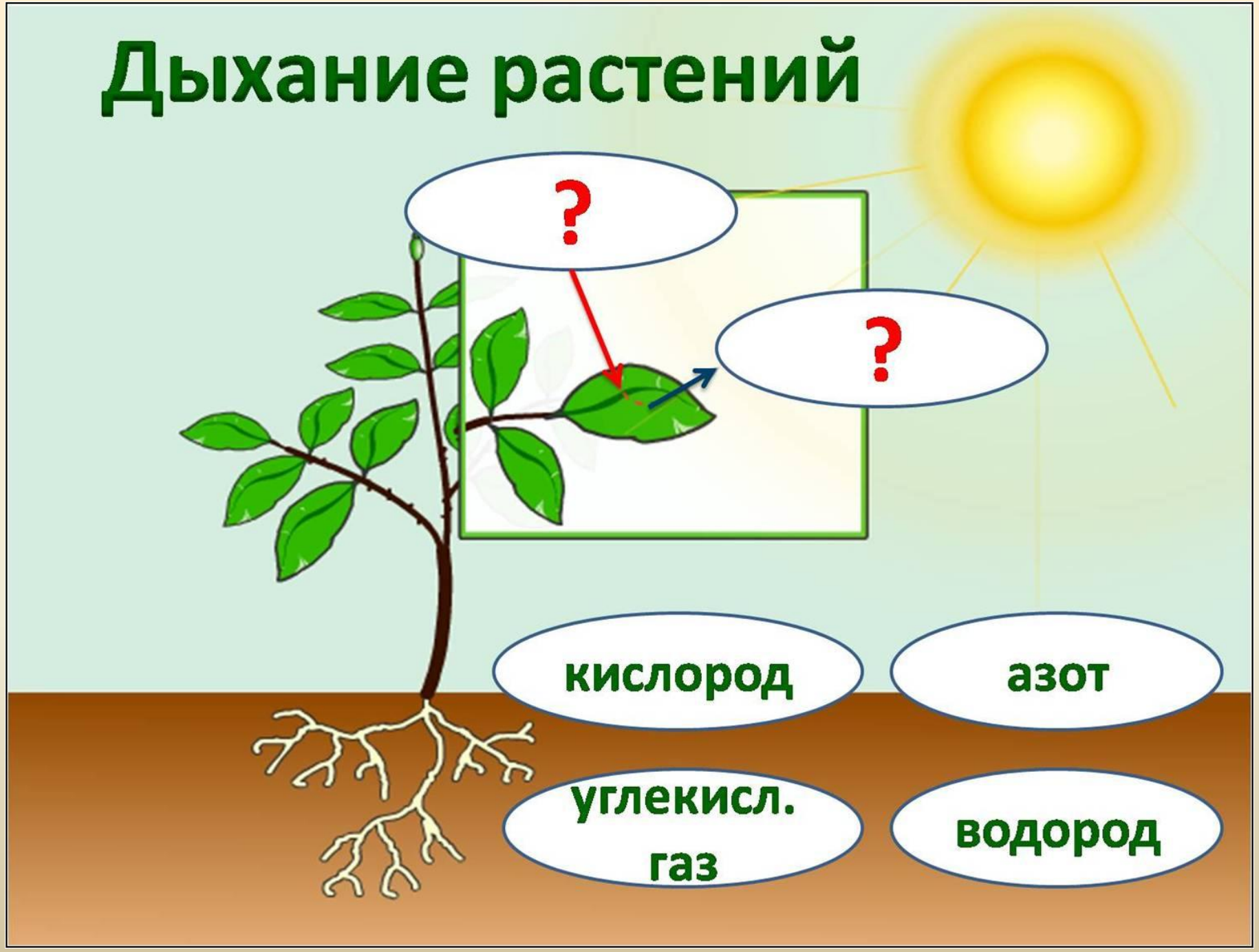

У РАСТЕНИЙ СУЩЕСТВУЕТ:

ВОЗДУШНОЕ ПИТАНИЕ

ПОЧВЕННОЕ ПИТАНИЕ

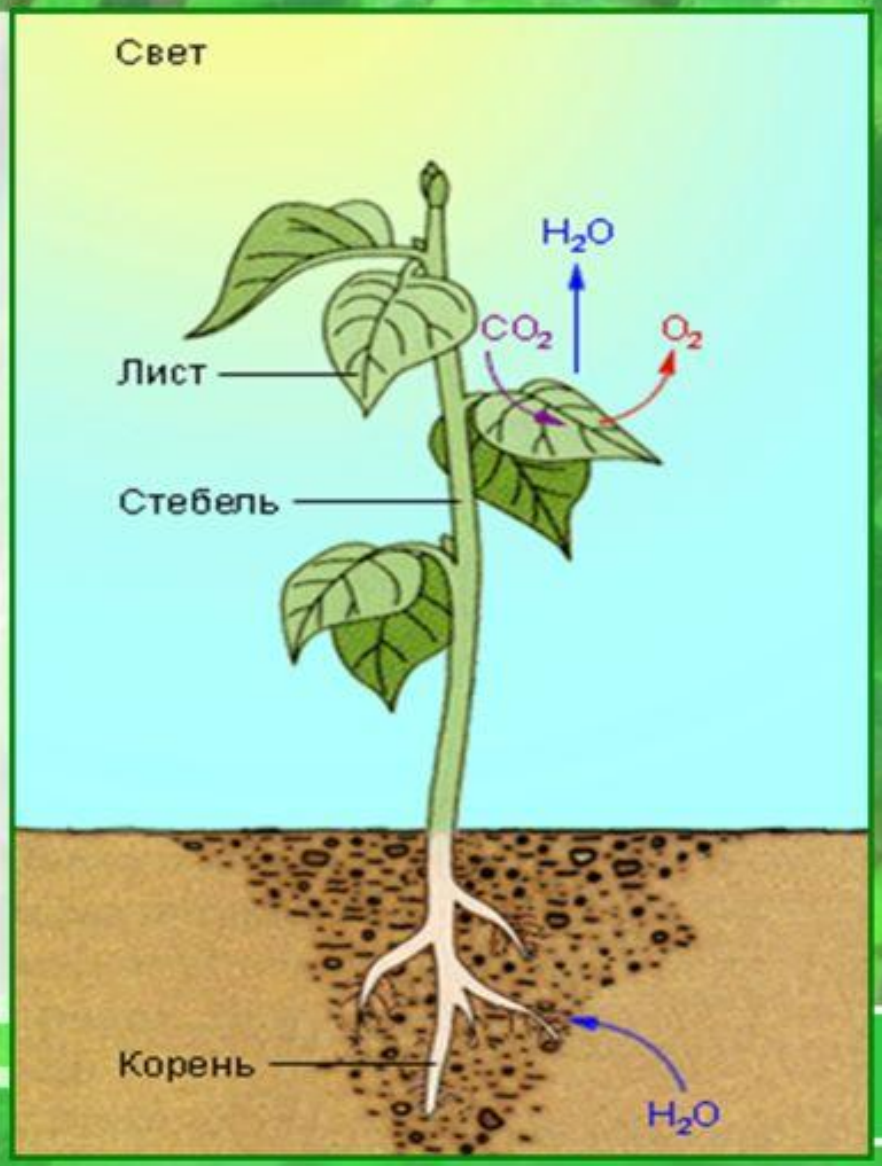

MyShared

Питание растений

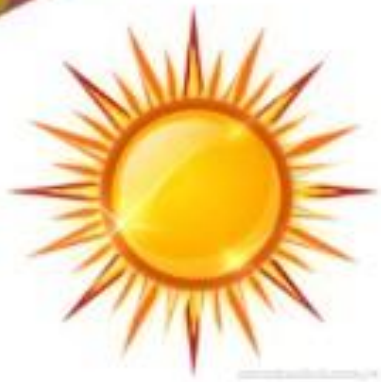

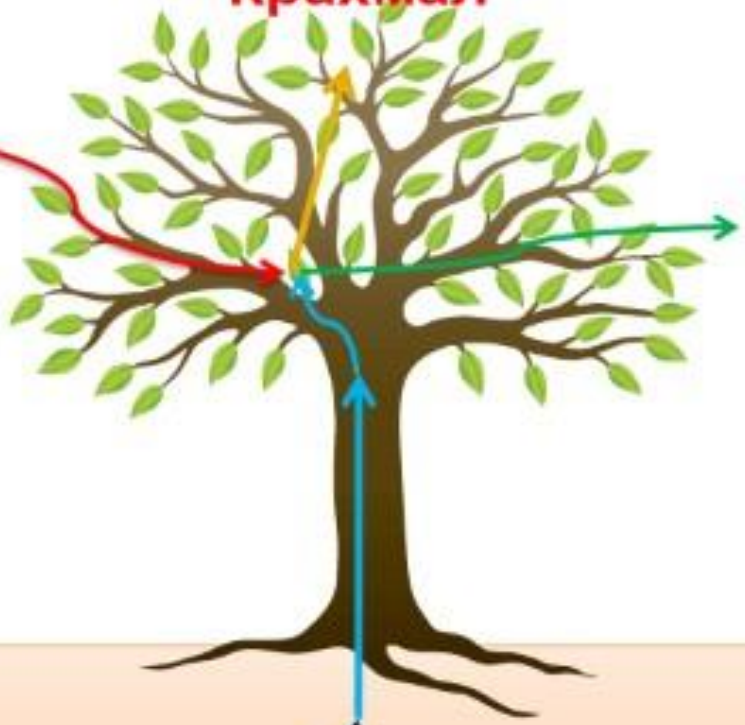

Растворённые соли
Вода

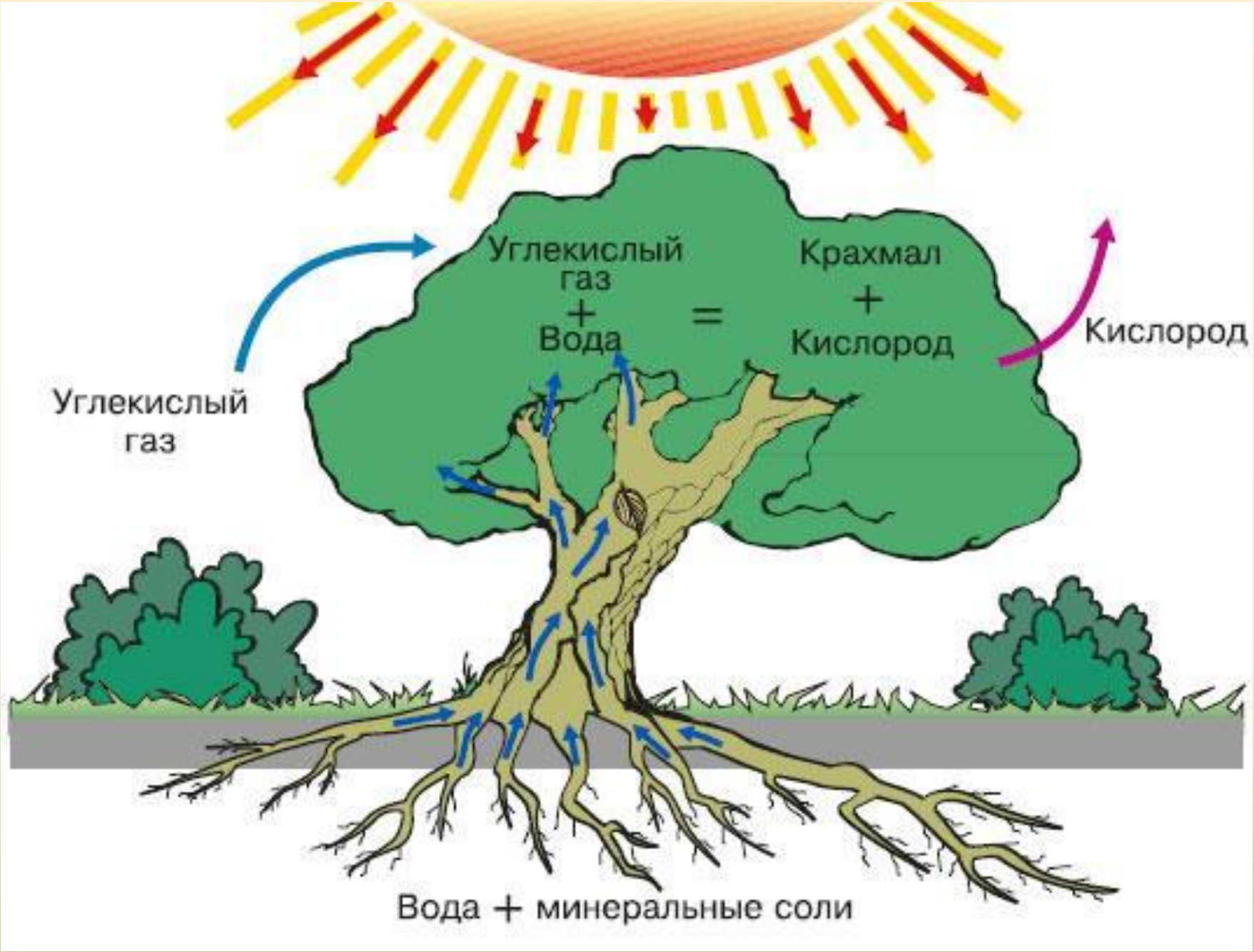

ФОТОСИНТЕЗ

Углекислый газ + Вода = Крахмал + Кислород
Углекислый газ
Кислород
Вода + минеральные соли

Как растения дышат и питаются

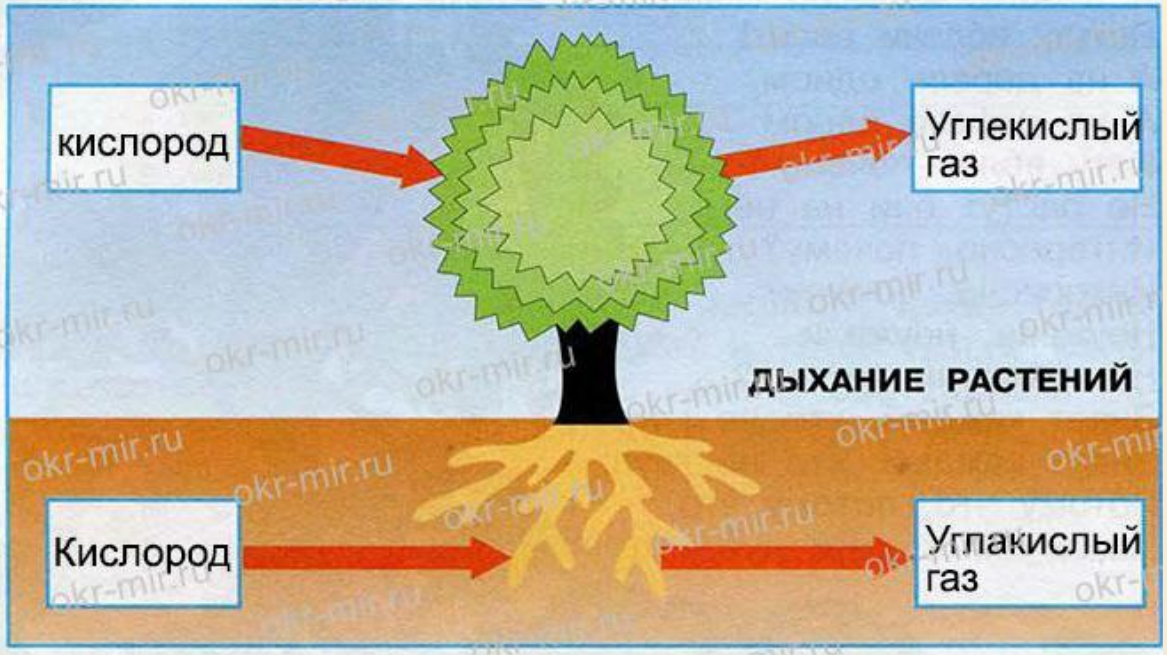

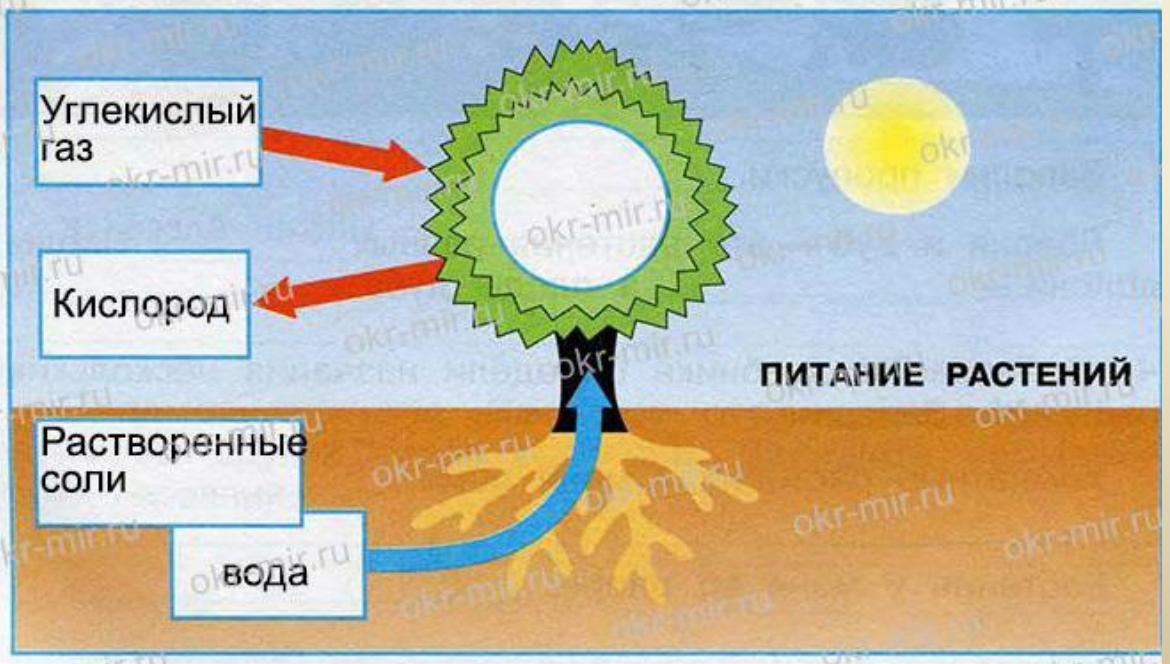

okr-mir.ru

Как растения дышат и питаются

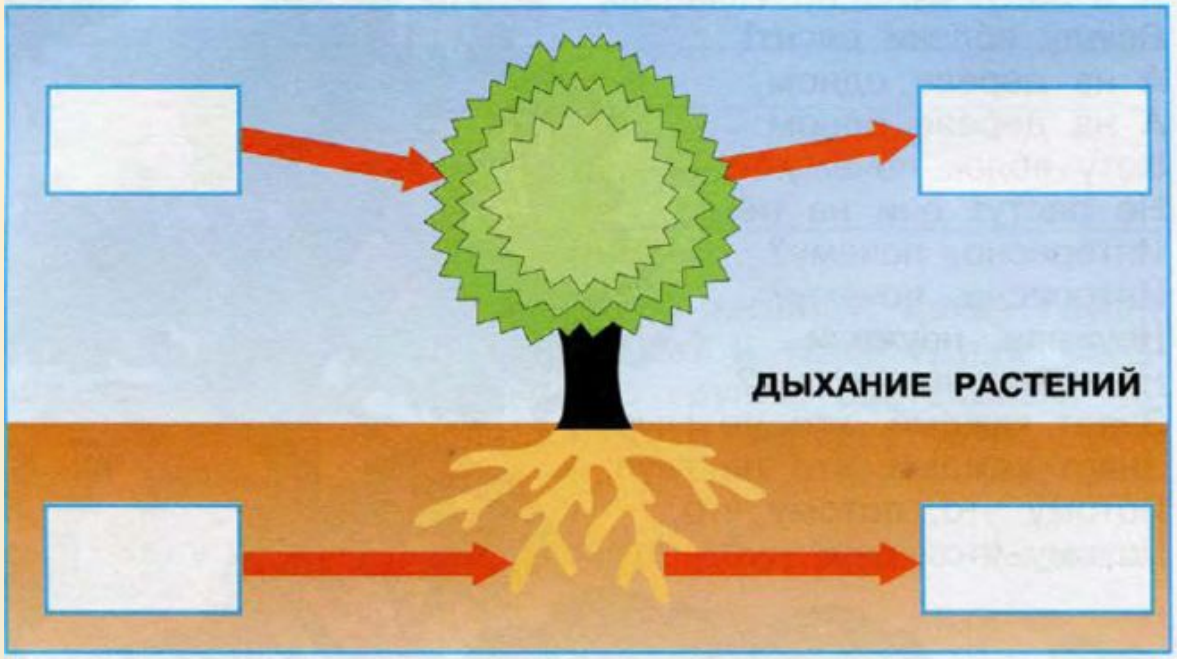

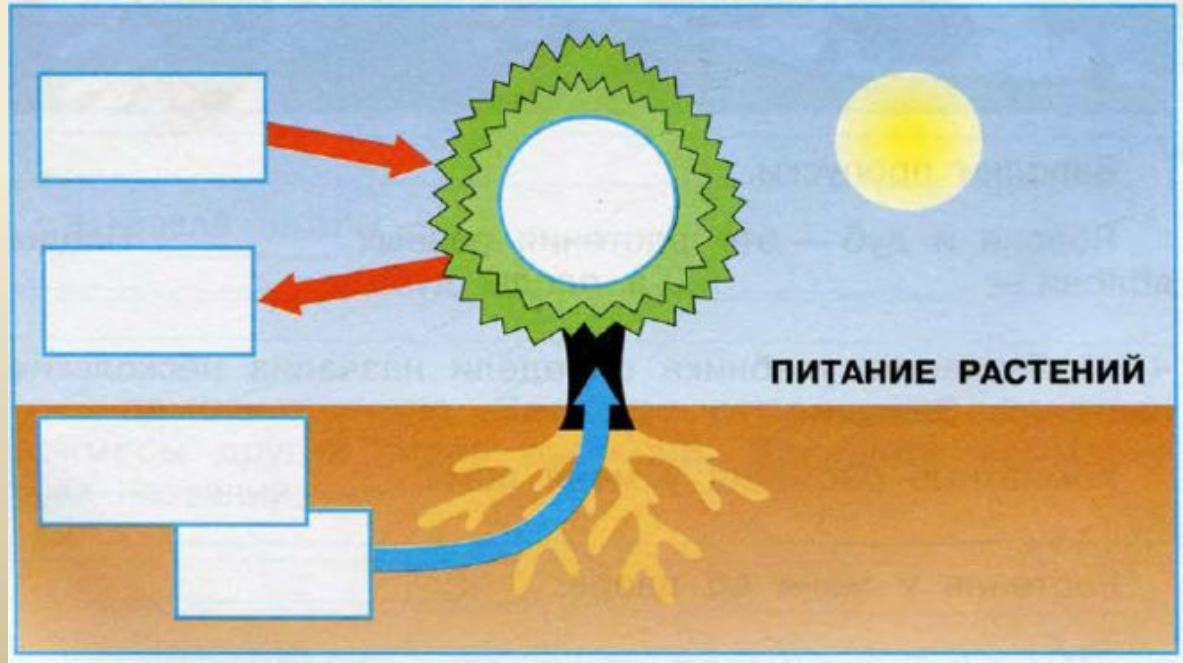

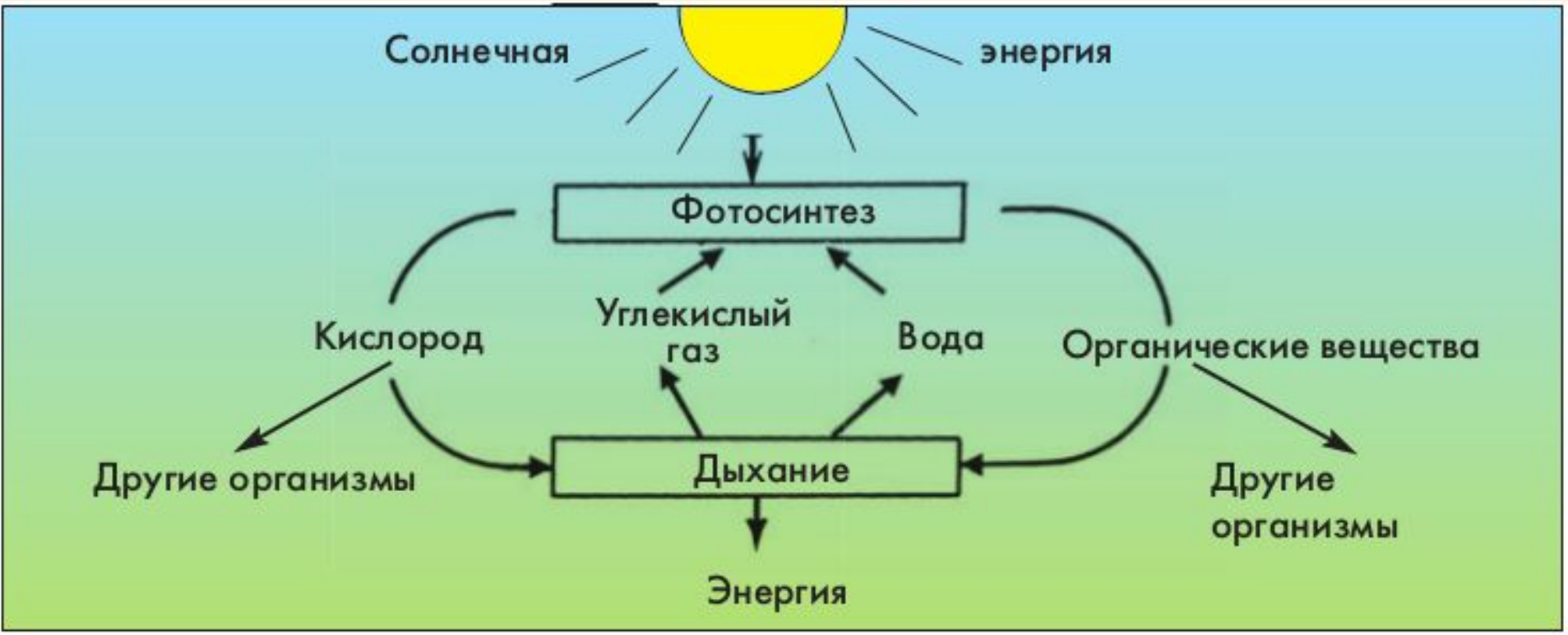
Солнечная
энергия
Фотосинтез
Углекислый газ
Вода
Кислород
Органические вещества
Другие организмы
Дыхание
Другие организмы
Энергия

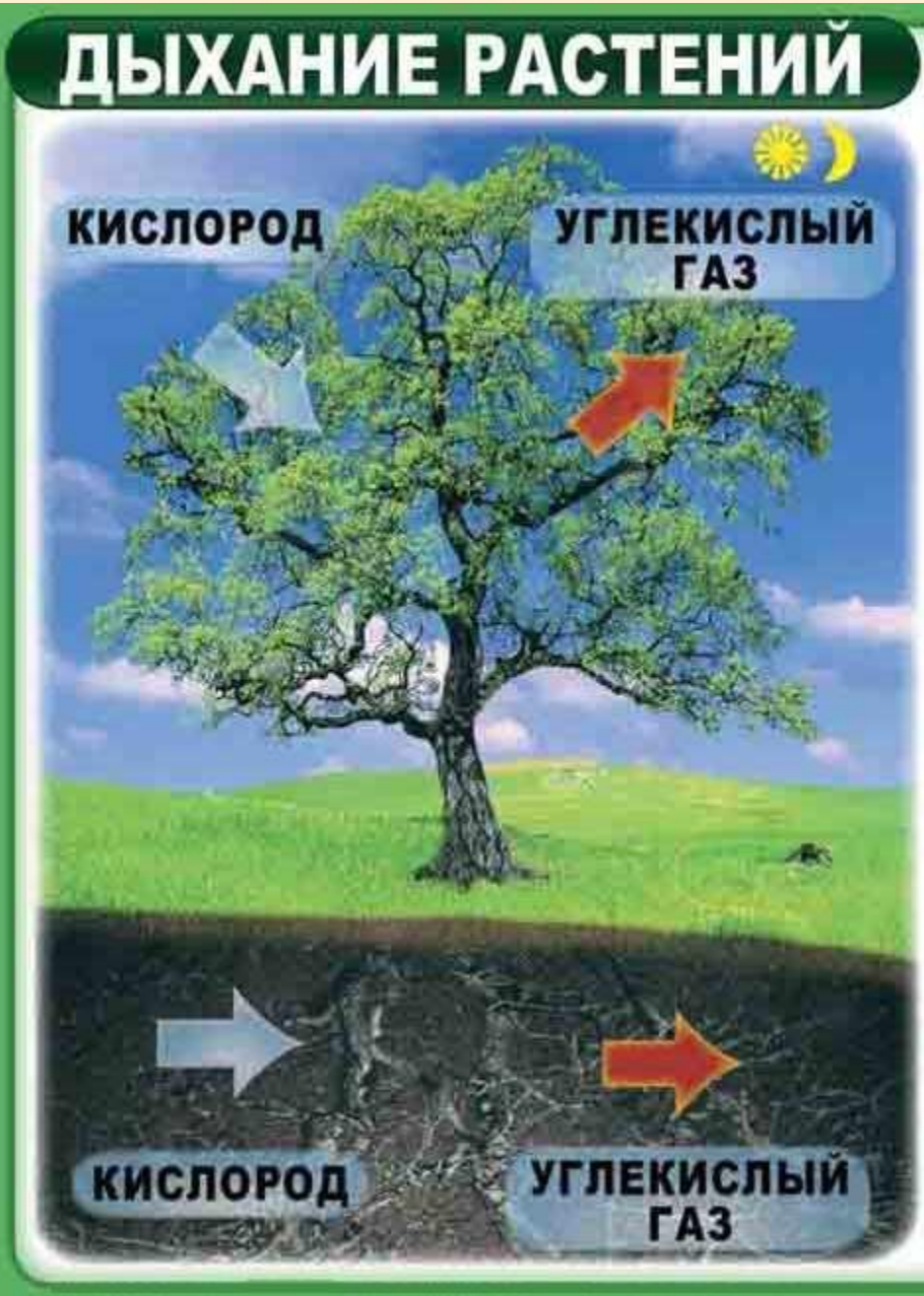

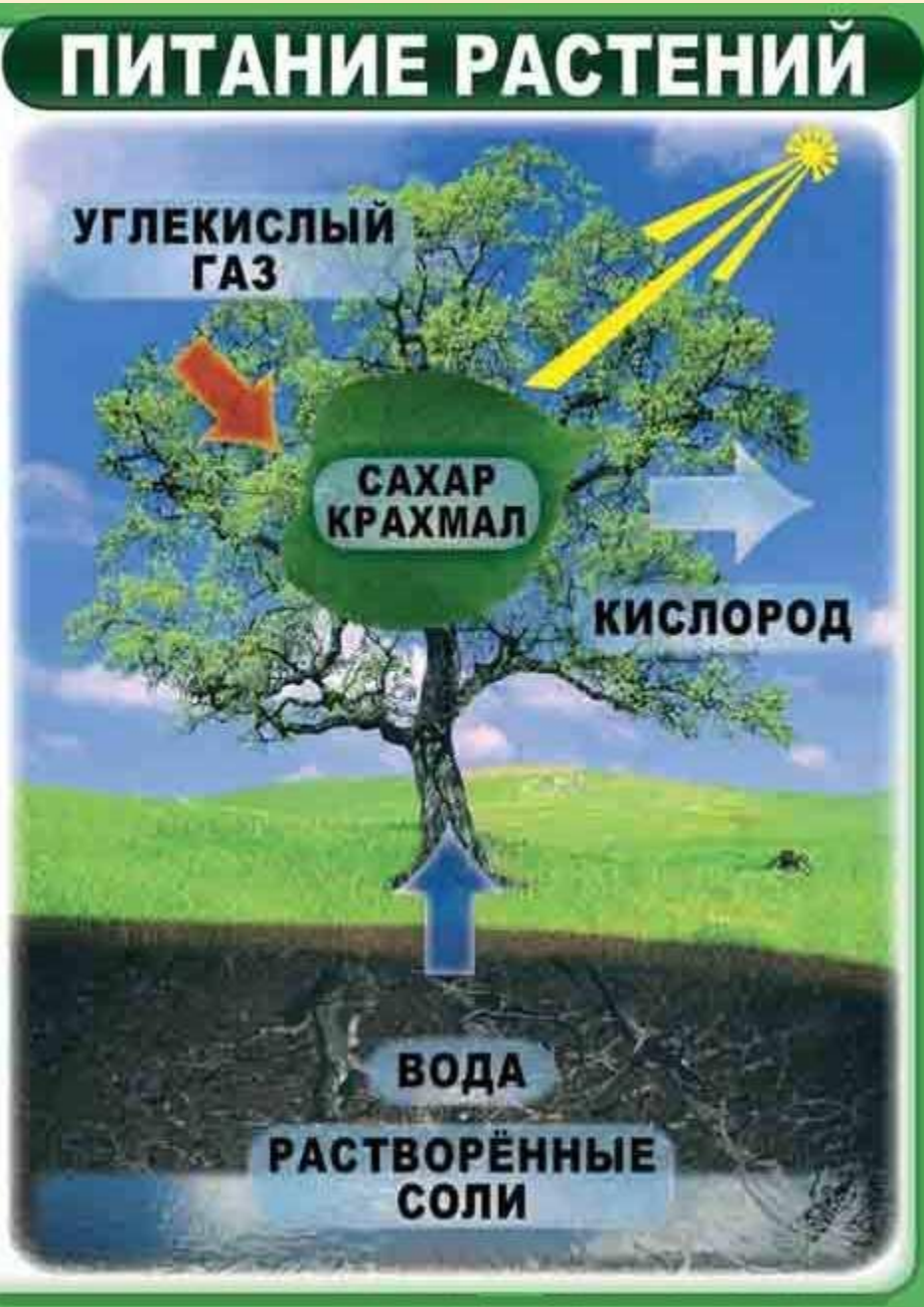

ДЫХАНИЕ РАСТЕНИЙ
КИСЛОРОД
УГЛЕКИСЛЫЙ ГАЗ
КИСЛОРОД
УГЛЕКИСЛЫЙ ГАЗ

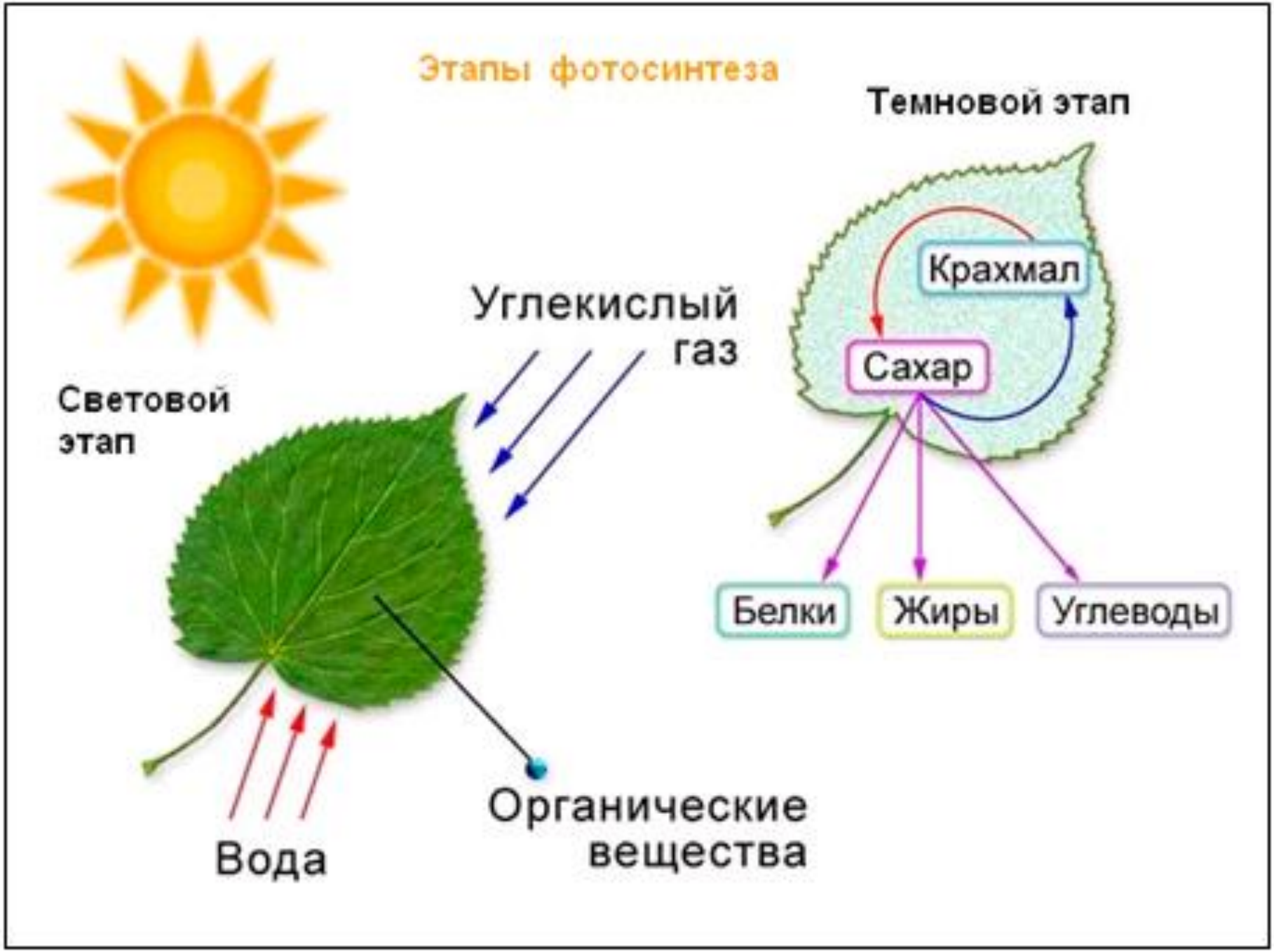

ПИТАНИЕ РАСТЕНИЙ
УГЛЕКИСЛЫЙ ГАЗ
САХАР КРАХМАЛ
КИСЛОРОД
ВОДА
РАСТВОРЁННЫЕ СОЛИ

Этапы фотосинтеза
Темновой этап
Крахмал
Сахар
Углекислый газ
Световой этап
Белки
Жиры
Углеводы
Вода
Органические вещества

Тест
(с.20-22)

1. Как называется наука о растениях?

а) Биология **б)Химия**
в) Экология **г) Ботаника**

2. На каком рисунке показаны только водоросли?

а) **б)** **в)**

3. В каком ряду названы только цветковые растения?

а) Ель, рябина, ромашка.
б) Морская капуста, одуванчик, колокольчик .
в) Львиный зев, липа калина.

4.

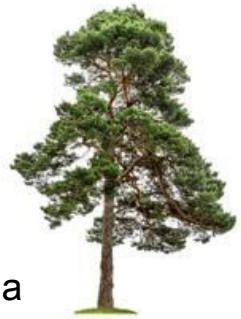

Отметь понятия, относящиеся к изображённому виду растения.

а) Живая природа.
б) Неживая природа.
в) Кустарники
г) Деревья.
д) Цветковые растения
е) Хвойные растения.

Сосна обыкновенная

5.

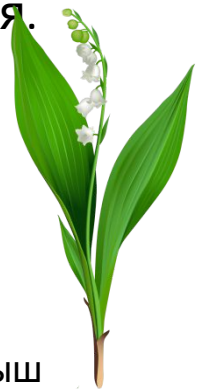

Отметь понятия, относящиеся к изображённому виду растения.

а) Неживая природа.
б) Живая природа.
в) Травянистые растения.
г) Кустарники.
д) Цветковые растения.
е) папоротники.

Ландыш майский

Тест
(с.22-23)

1. На какой схеме правильно показано дыхание растения?

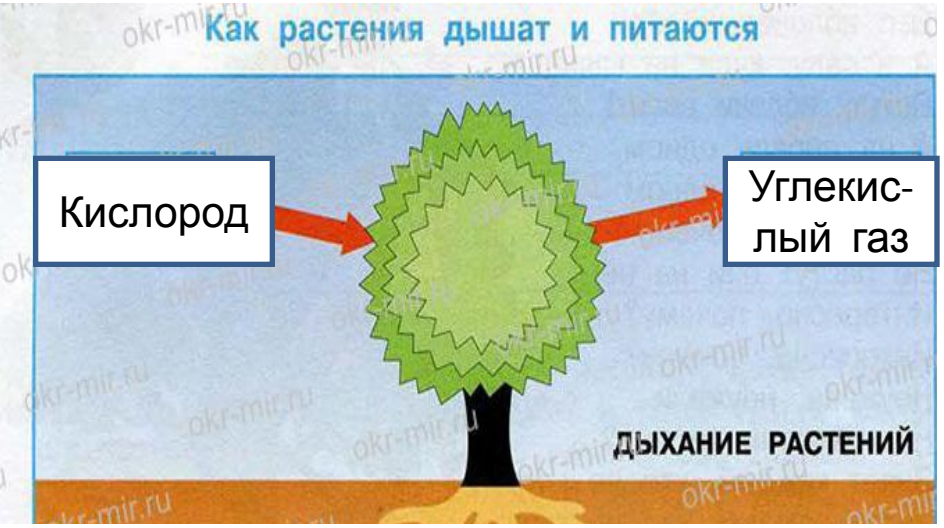

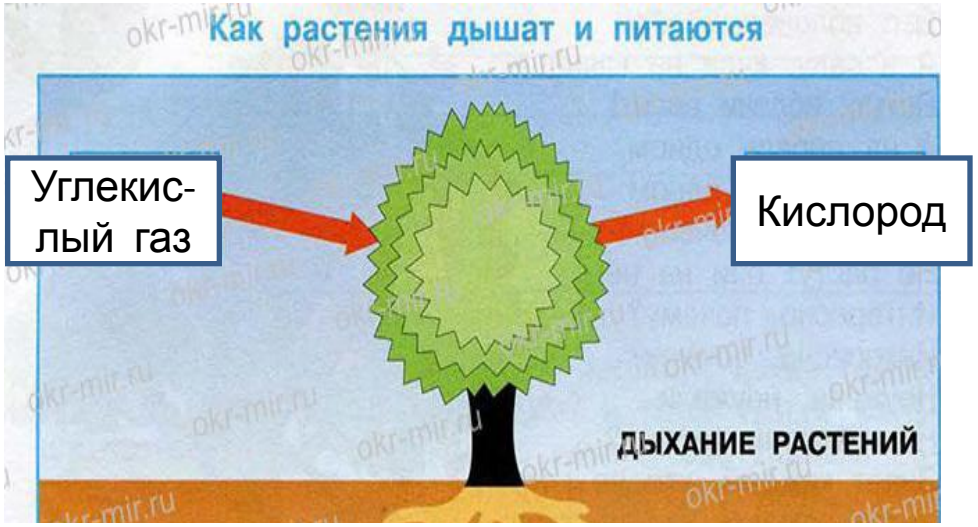

2. В каких частях растений образуются сахар и крахмал?

а) В корнях **б) В стеблях**
в) В листьях **г) В цветках**

3. Отметь, что необходимо для работы «чудесной кухни» в листьях растений? **а) Углекислый газ** **б) Кислород**
в) Вода **г) Свет**

4. При питании растения кислород

а) поглощается
б) выделяется

5. Что солнечный свет несёт растениям?

а) Воду
б) Воздух
в) Энергию