© Фокина Лидия Петровна

Интерактивная игра

«Сложение и вычитание. Числа от 1 до 10 »

Часть 2

математика

1 класс

УМК любой

Автор презентации: Фокина Лидия Петровна,
учитель начальных классов МКОУ «СОШ ст. Евсино»
Искитимского района Новосибирской области

2017

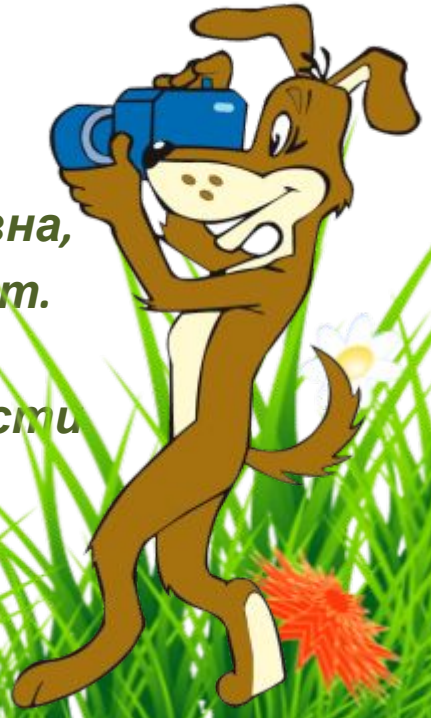

© Фокина Лидия Петровна

Посчитайте и выберите один из ответов. Если вы сосчитаете верно, то перейдёте к следующему заданию, а в конце узнаете кого сфотографировал Шарик

7 –

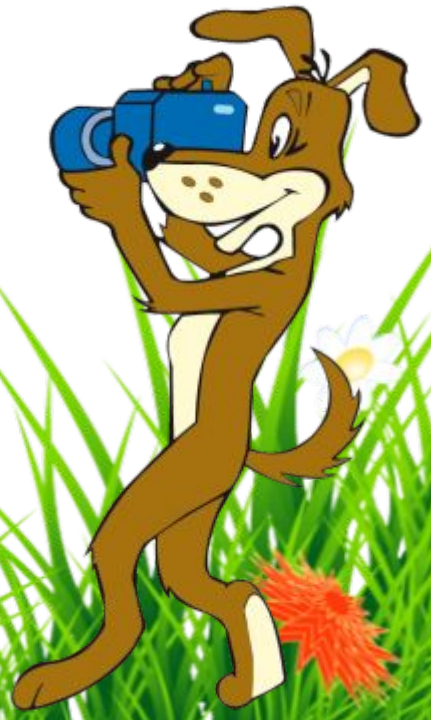

это 1 и …

9

8

6

© Фокина Лидия Петровна

10 –

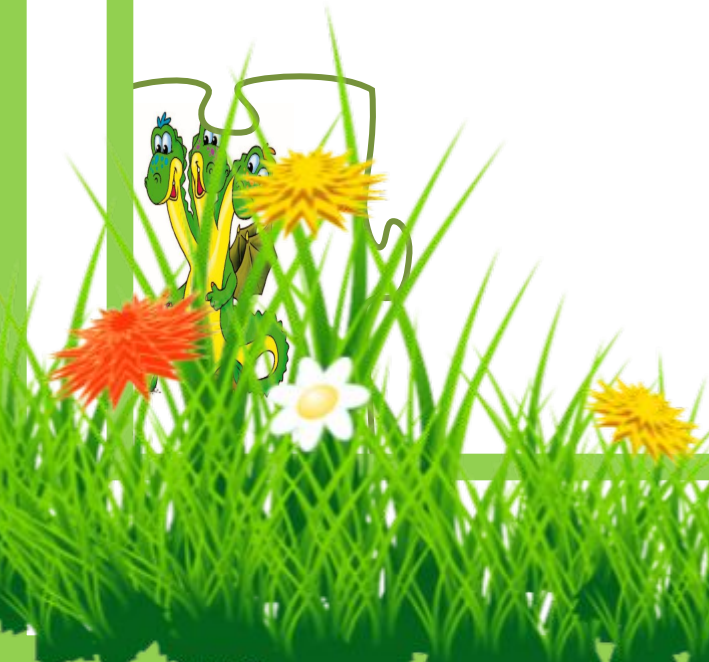

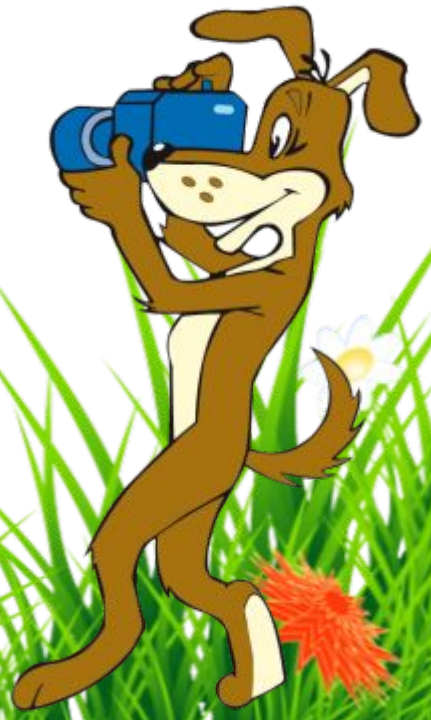

это 4 и …

7

6

5

© Фокина Лидия Петровна

Найдите пропущенное число:

1, 3, 5, …, 9

8

7

6

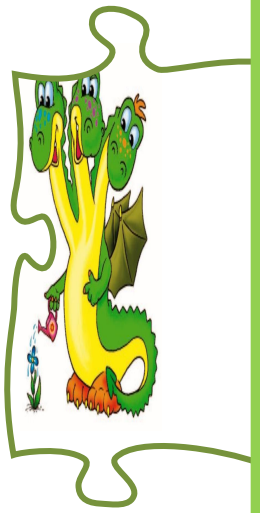

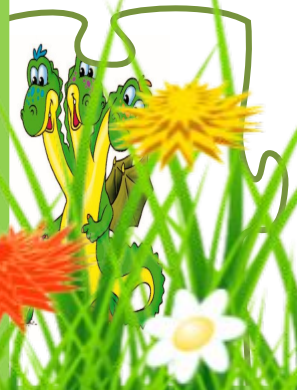

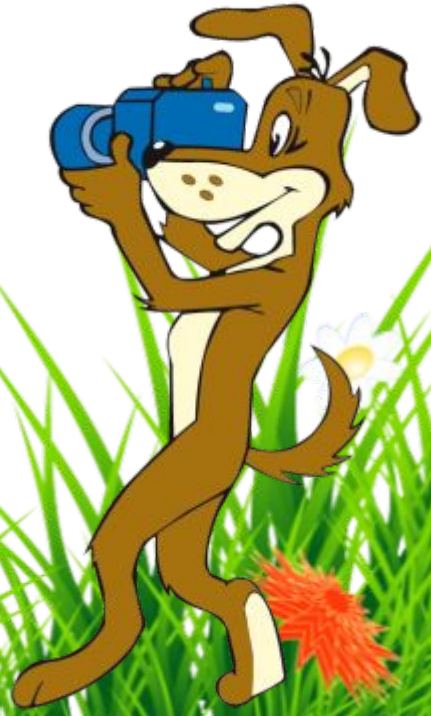

© Фокина Лидия Петровна

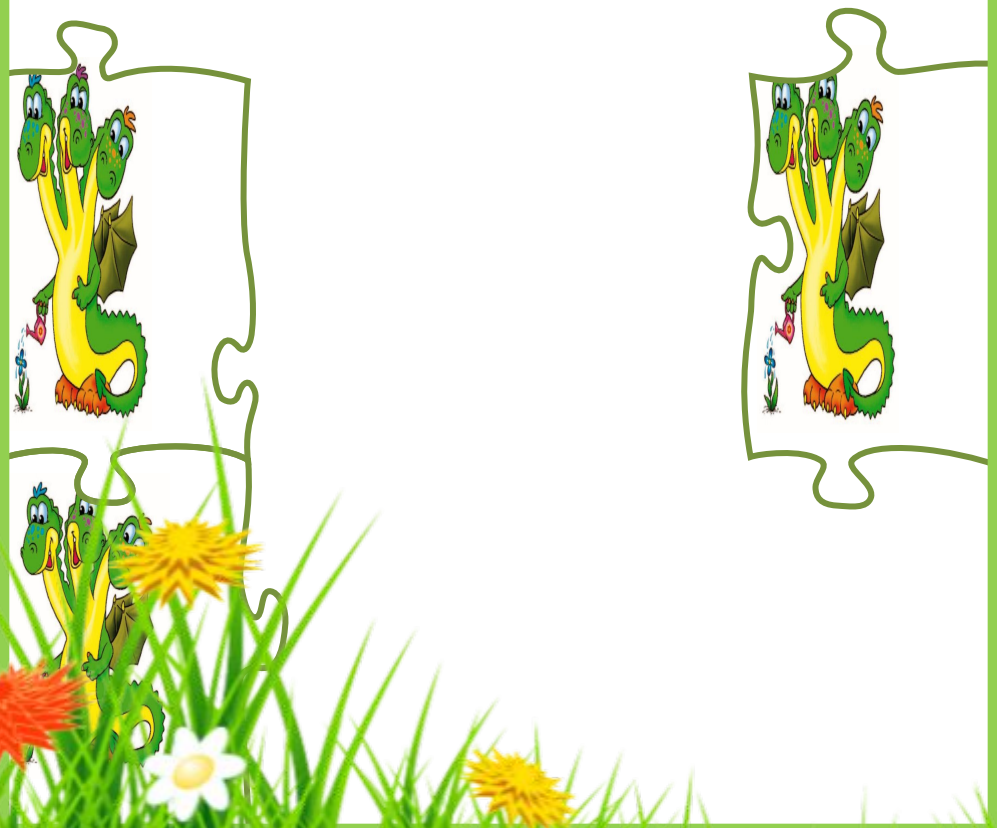

Найдите сумму чисел 5 и 3

9

8

7

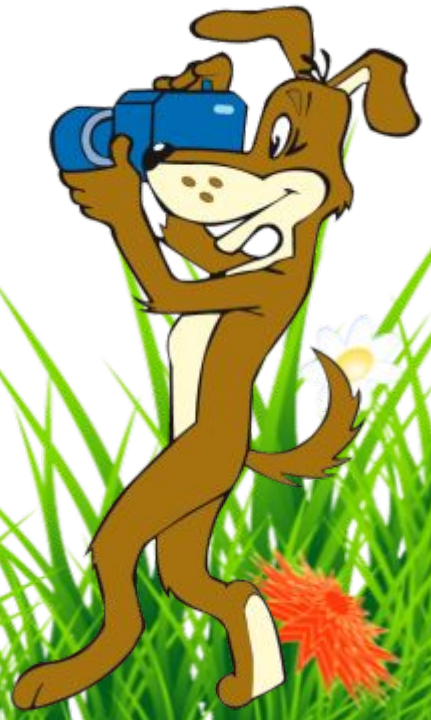

© Фокина Лидия Петровна

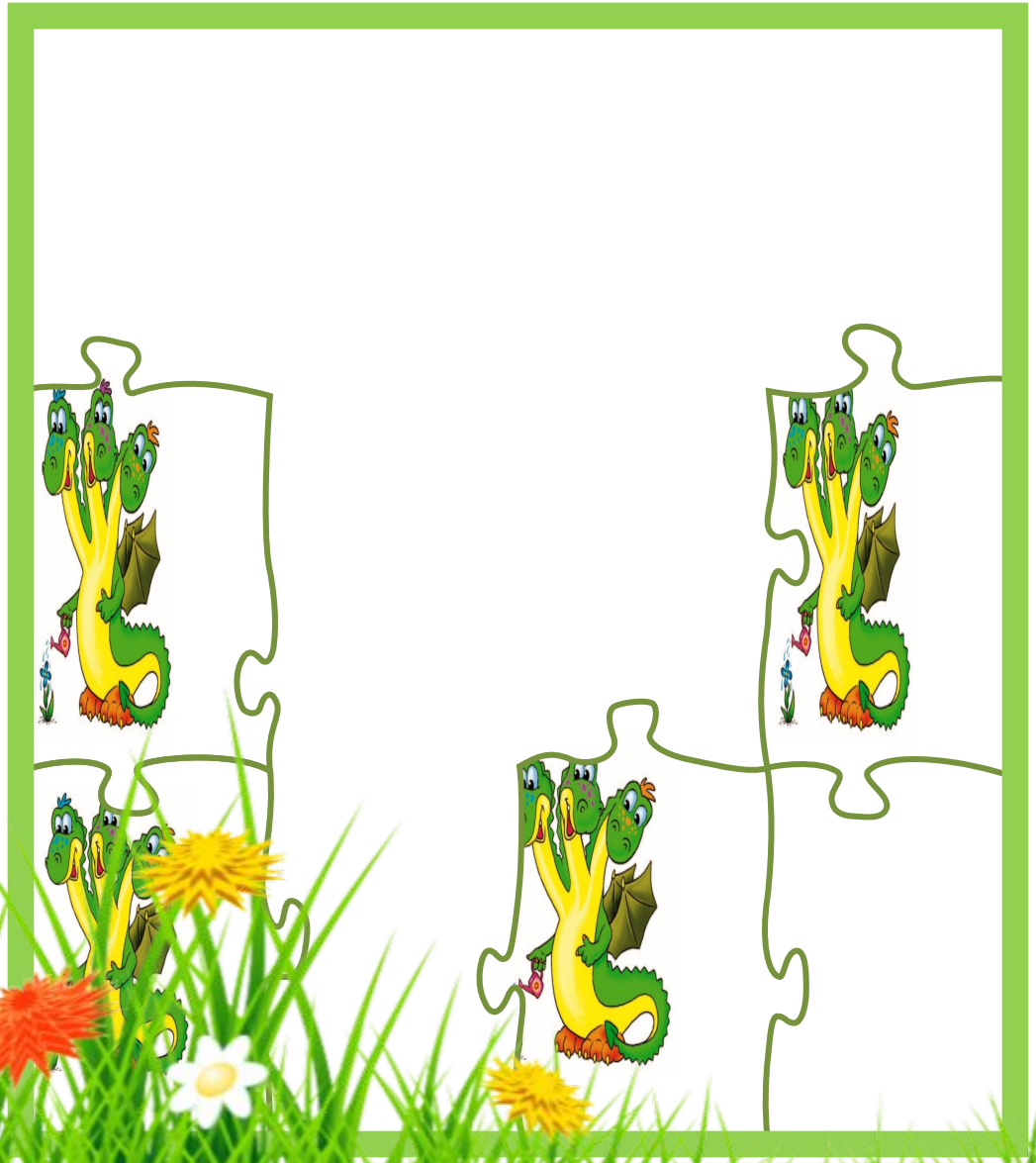

Из числа 10 вычтите 3

7

8

6

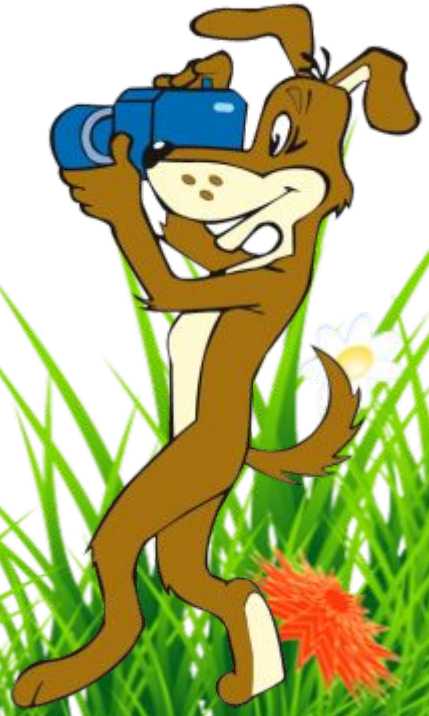

© Фокина Лидия Петровна

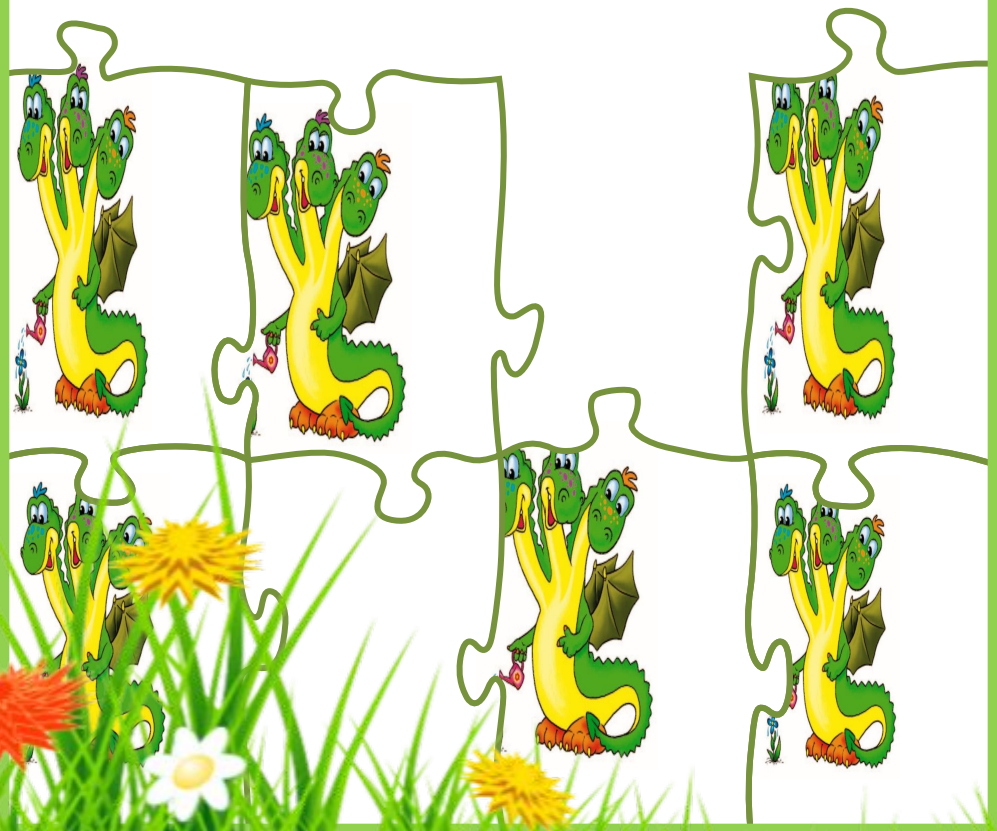

Число 5 увеличьте на 4

9

8

10

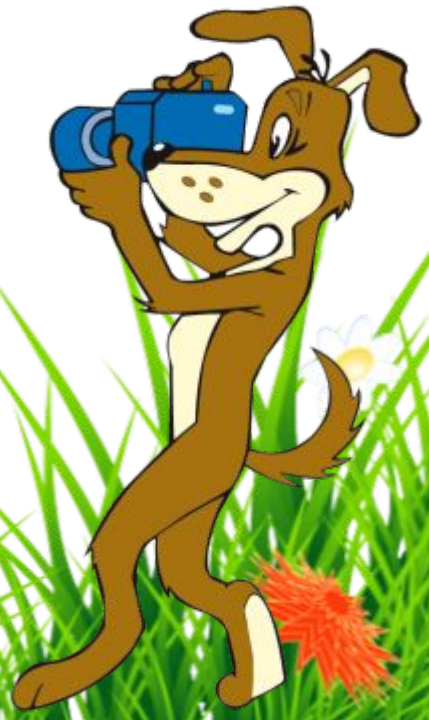

© Фокина Лидия Петровна

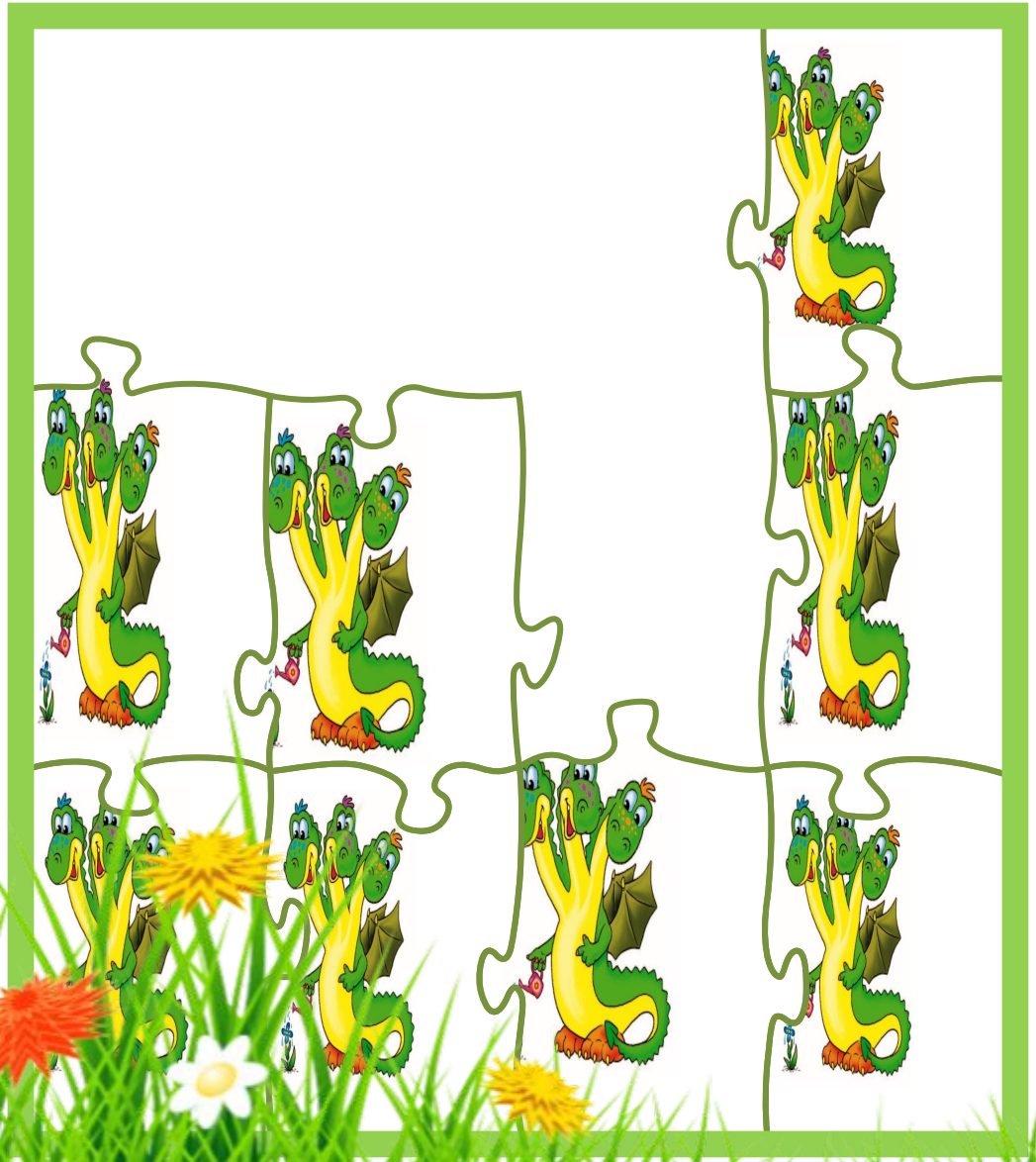

Какое число на 2 меньше числа 5?

7

4

3

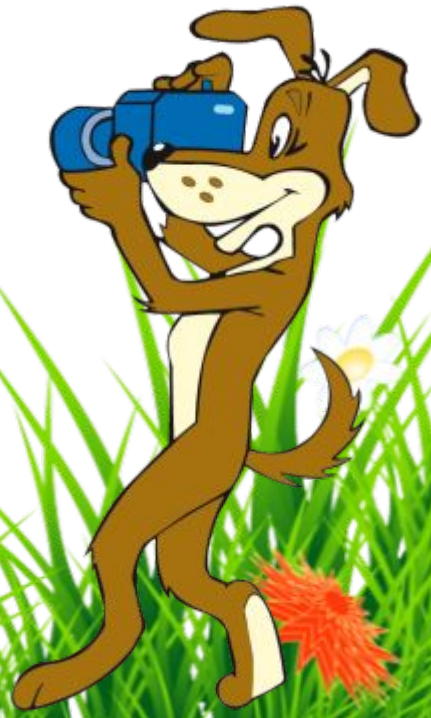

© Фокина Лидия Петровна

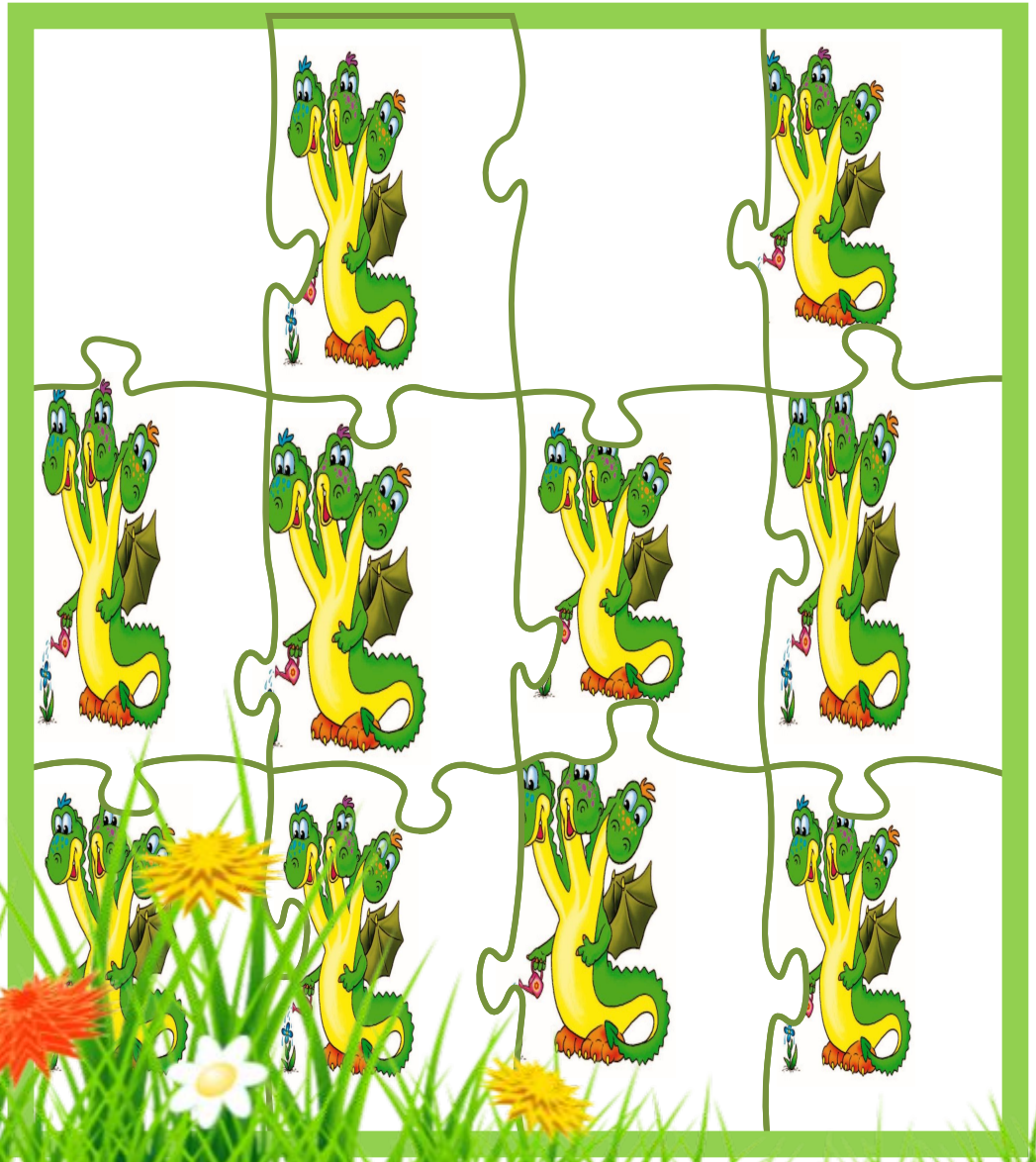

Число 3 увеличьте на 3

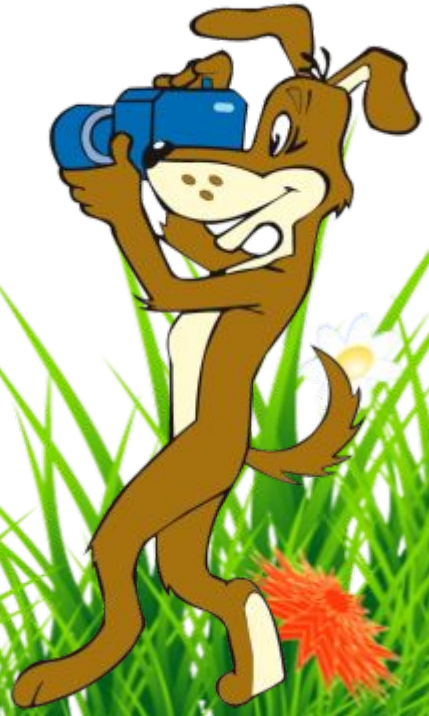

0

7

6

© Фокина Лидия Петровна

Змей Горыныч

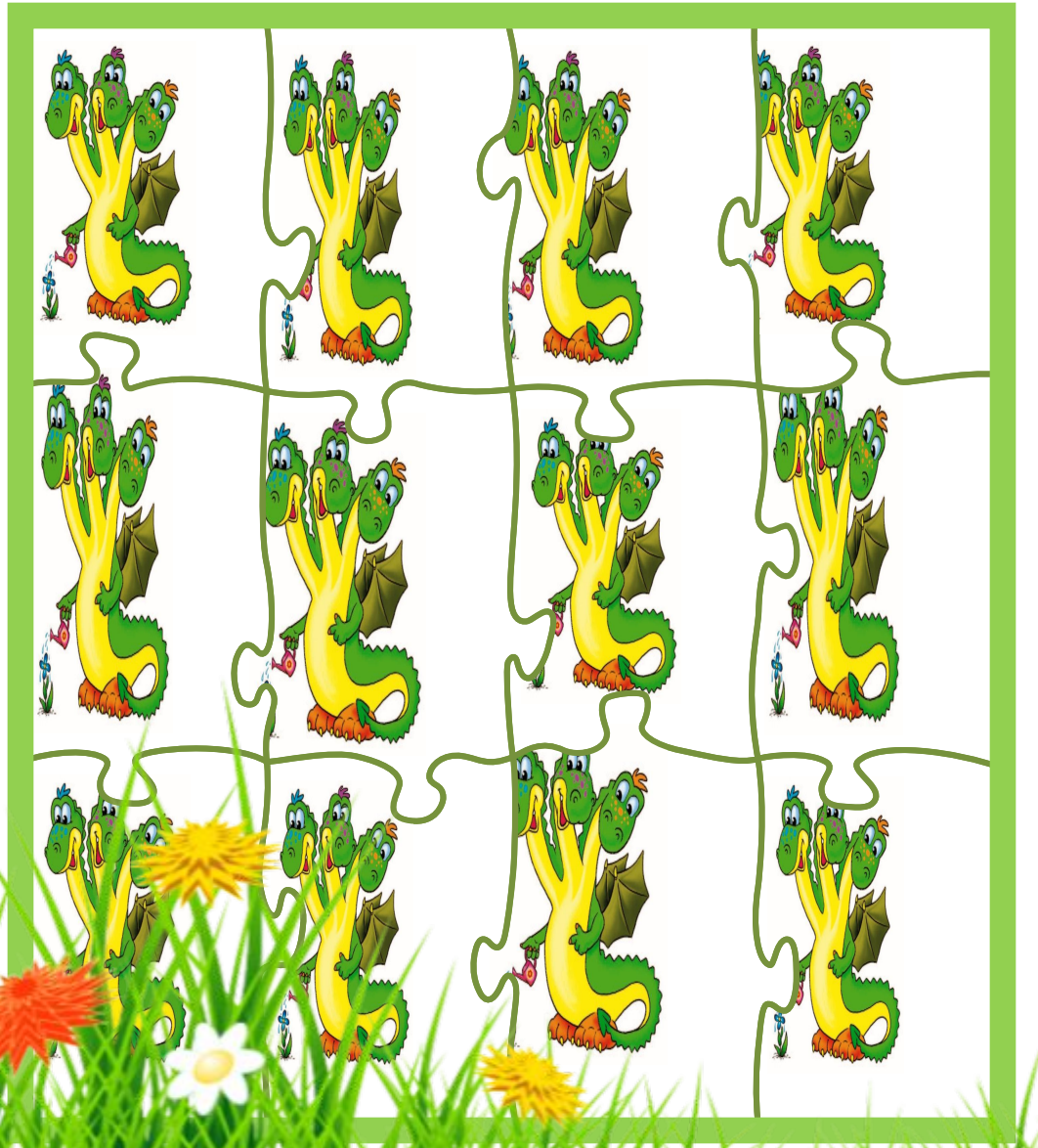

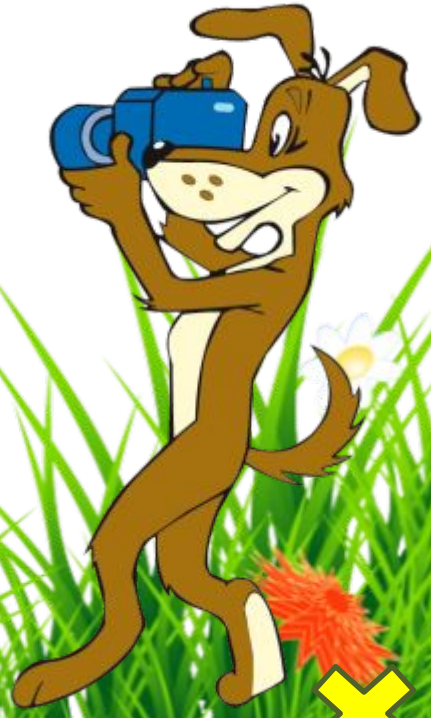

© Фокина Лидия Петровна

Информационные источники

Змей Горыныч

Шарик

Шаблон пазлов

Трава

Алимпиева М. Н., Векшина Т. В. Математические диктанты. 1 класс. М.: ВАКО, 2017

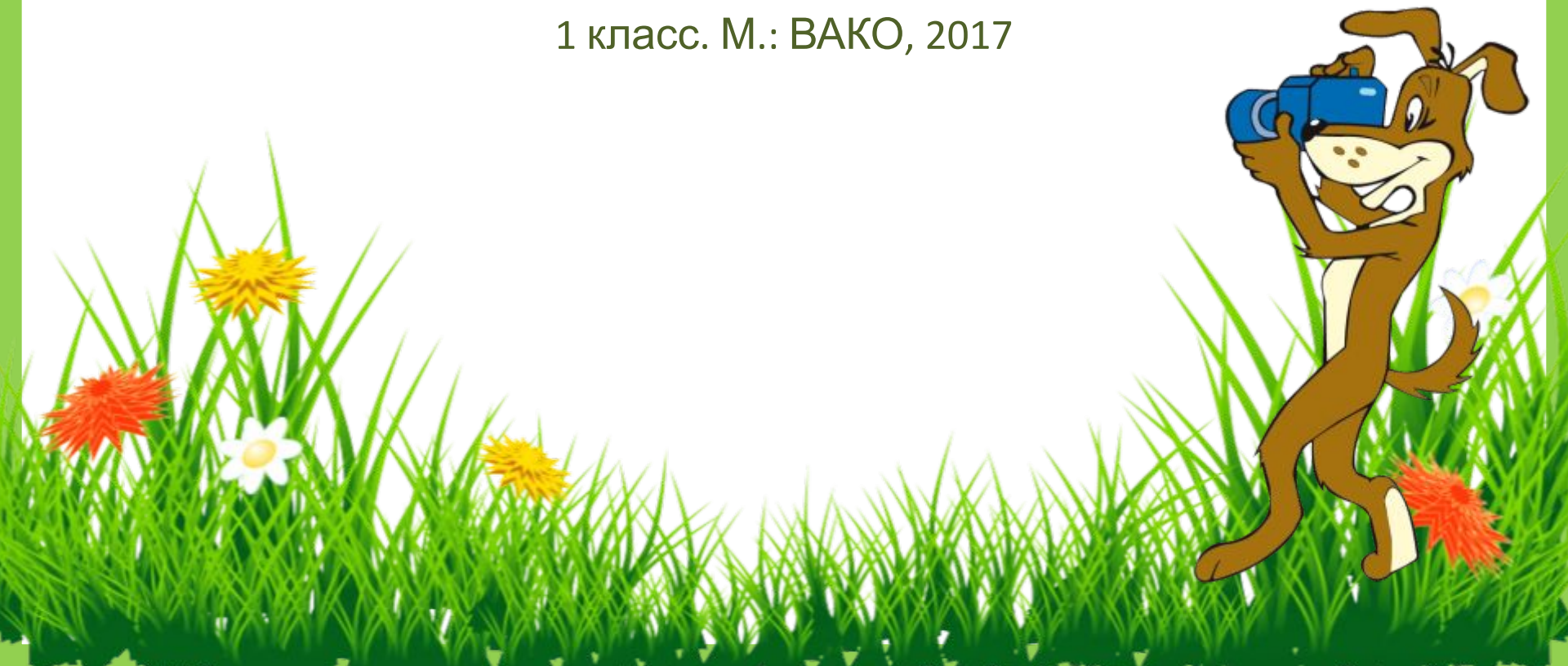