Смежные и вертикальные углы

Смежные углы и их свойства.

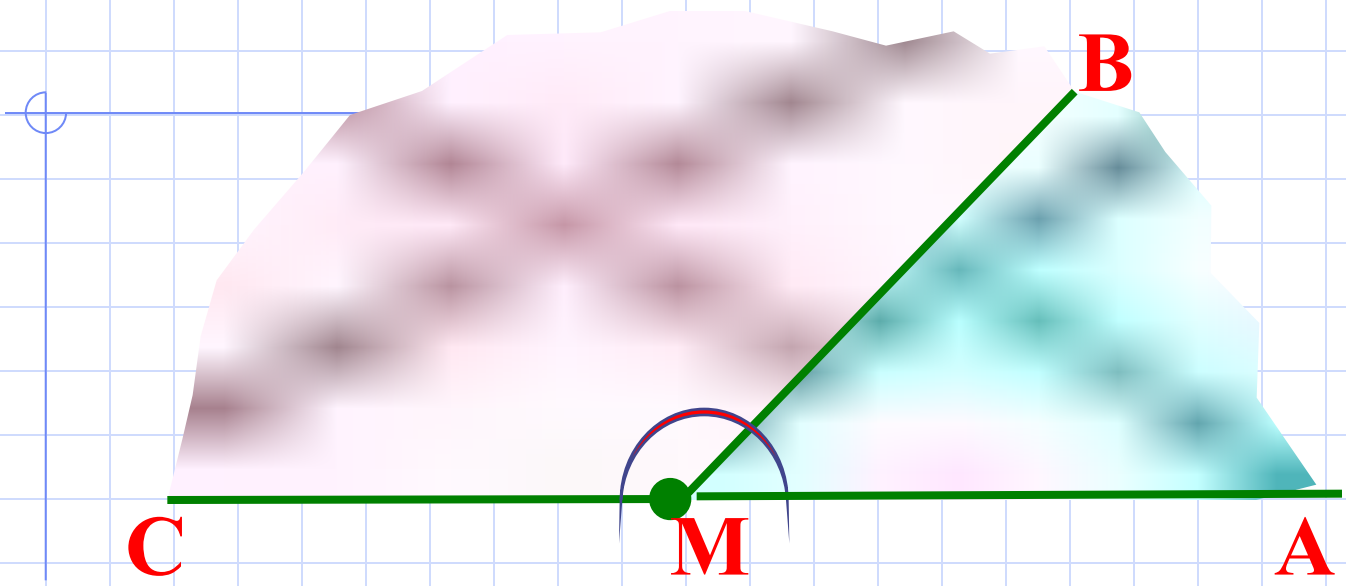

Два угла, у которых одна сторона общая, а две другие являются продолжением одна другой, называются *смежными*

Углы AMB и CMB – смежные.

Сумма смежных углов равна 180^0

Два угла называются *вертикальными*, если стороны одного угла являются продолжениями сторон другого.

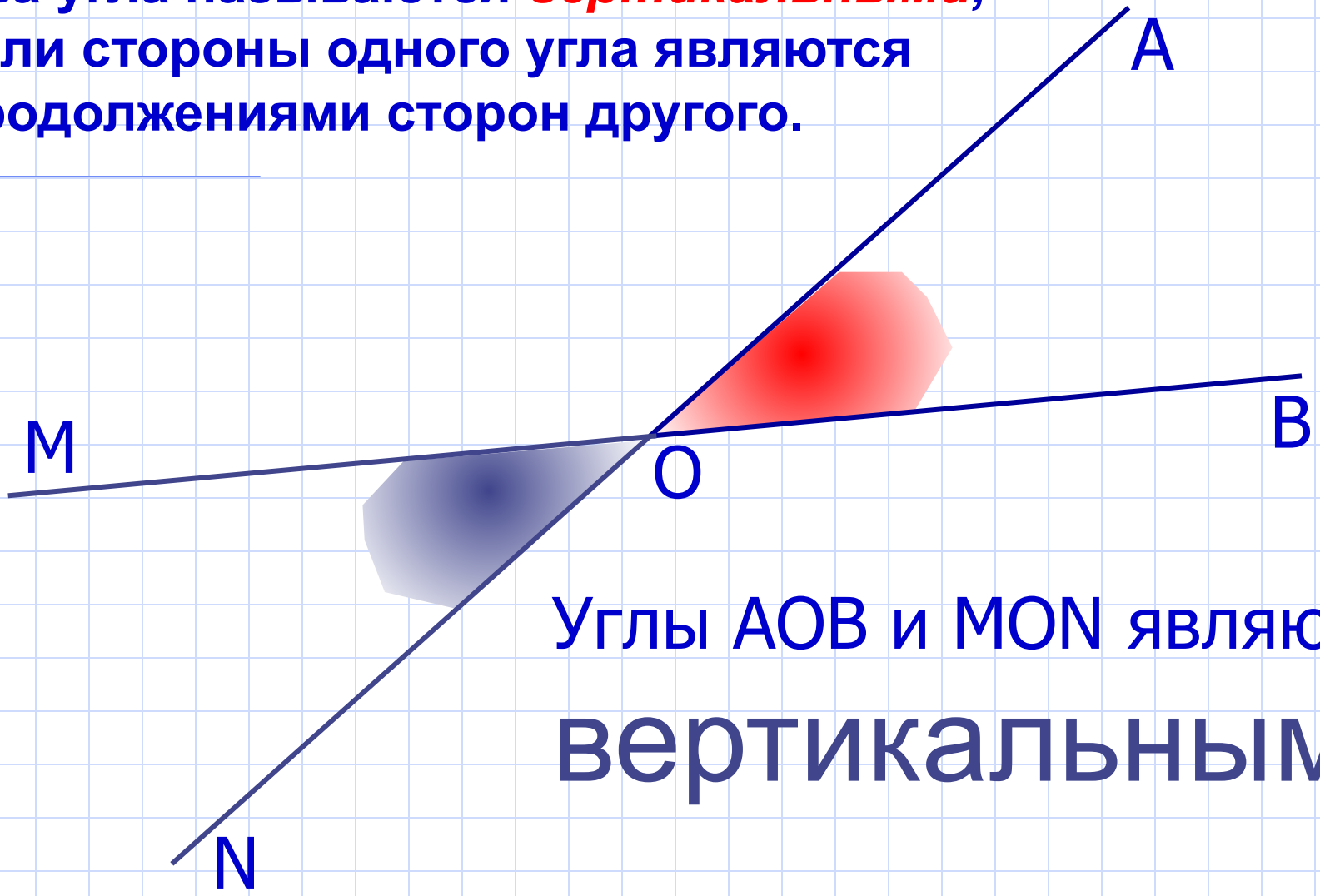

Углы AOB и MON являются

вертикальными

.

Вертикальные углы

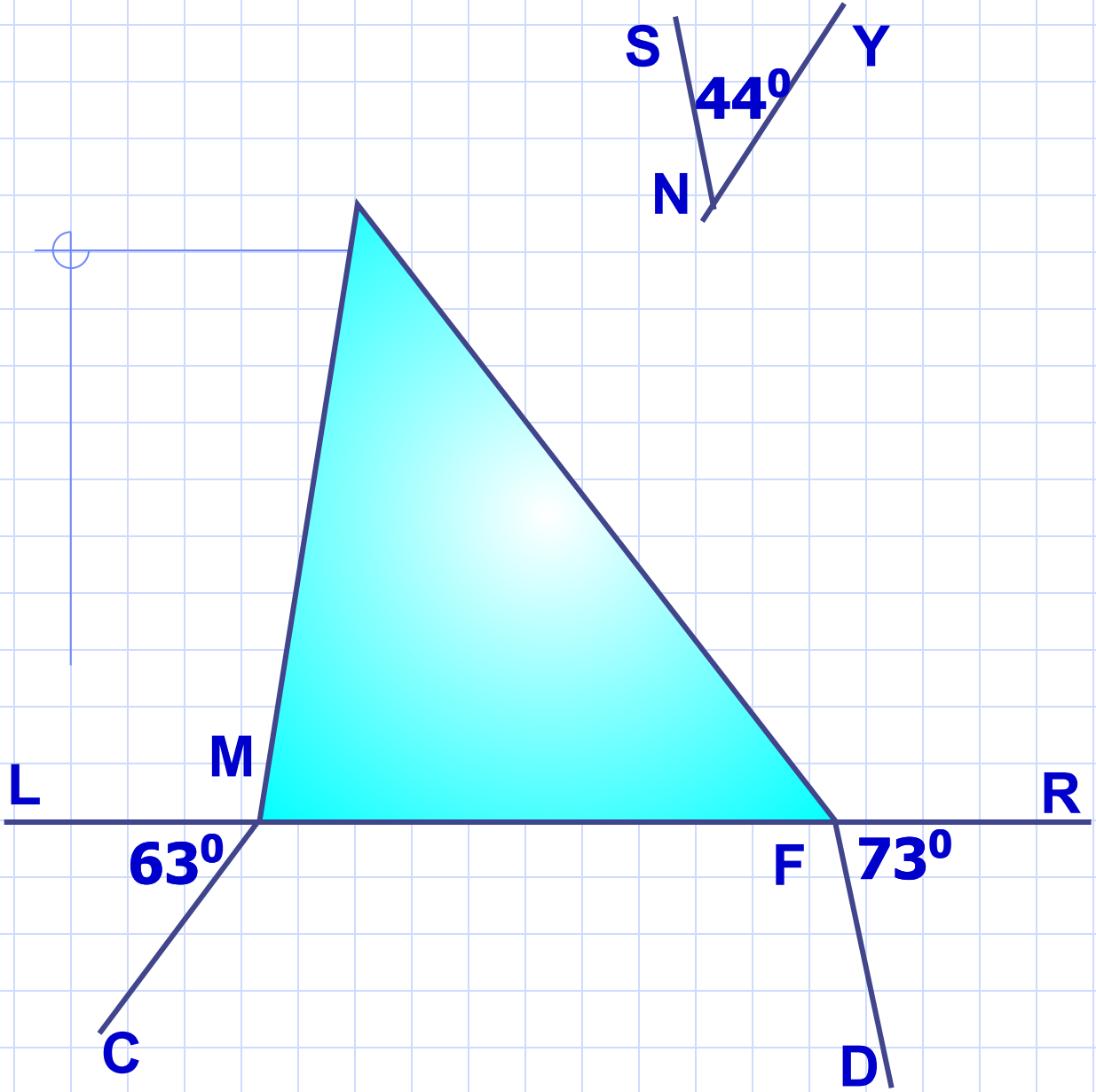

Найди градусную меру всех вертикальных углов

Тренировочные задания

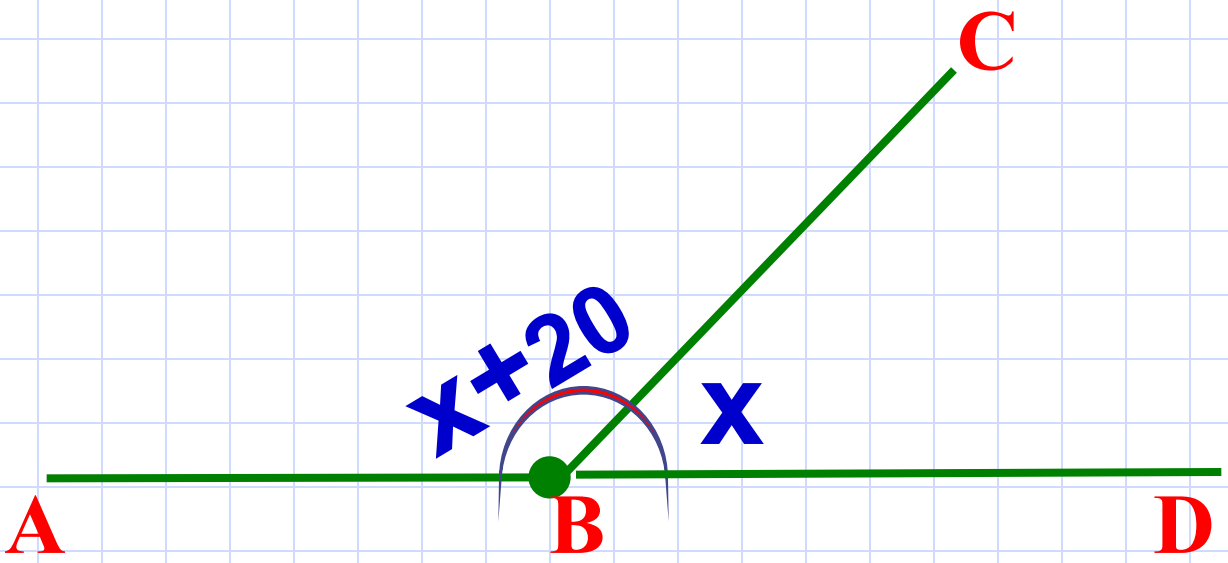

Дано: $\angle ABC$ и $\angle CBD$ – смежные,

$\angle ABC - \angle CBD = 20^0$ → Угол ABC на 20^0 больше угла CBD

Найдите: $\angle ABC$, $\angle CBD$

Тренировочные задания

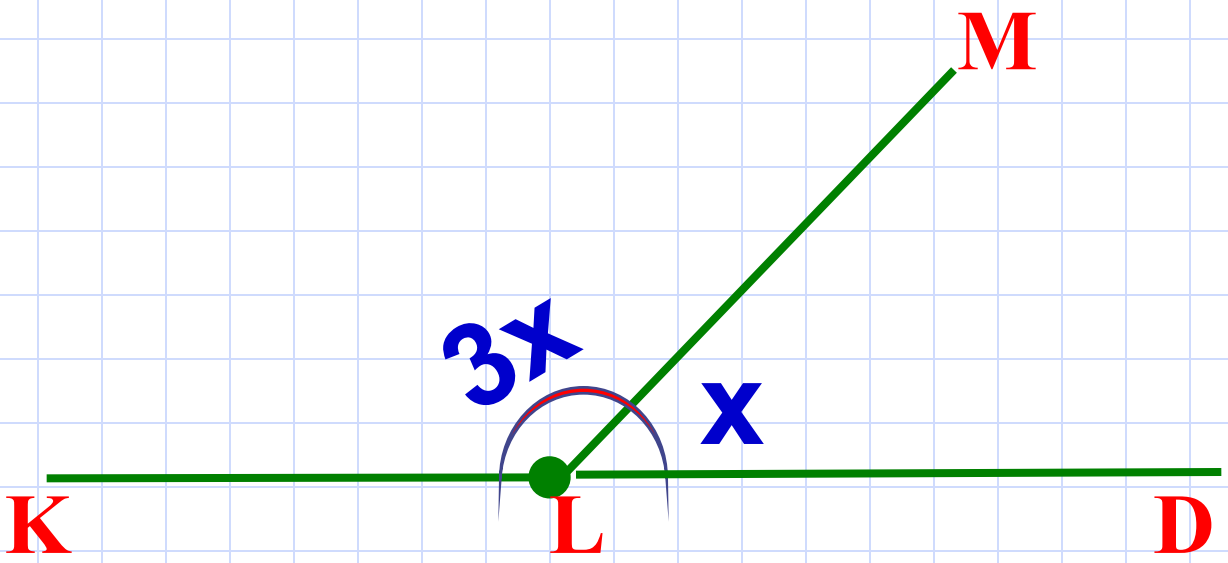

Дано: $\angle KLM$ и $\angle MLN$ – смежные,

$\angle KLM = 3\angle MLN$ → Угол KLM в 3 раза больше угла MLN

Найдите: $\angle KLM$, $\angle MLD$

Тренировочные задания

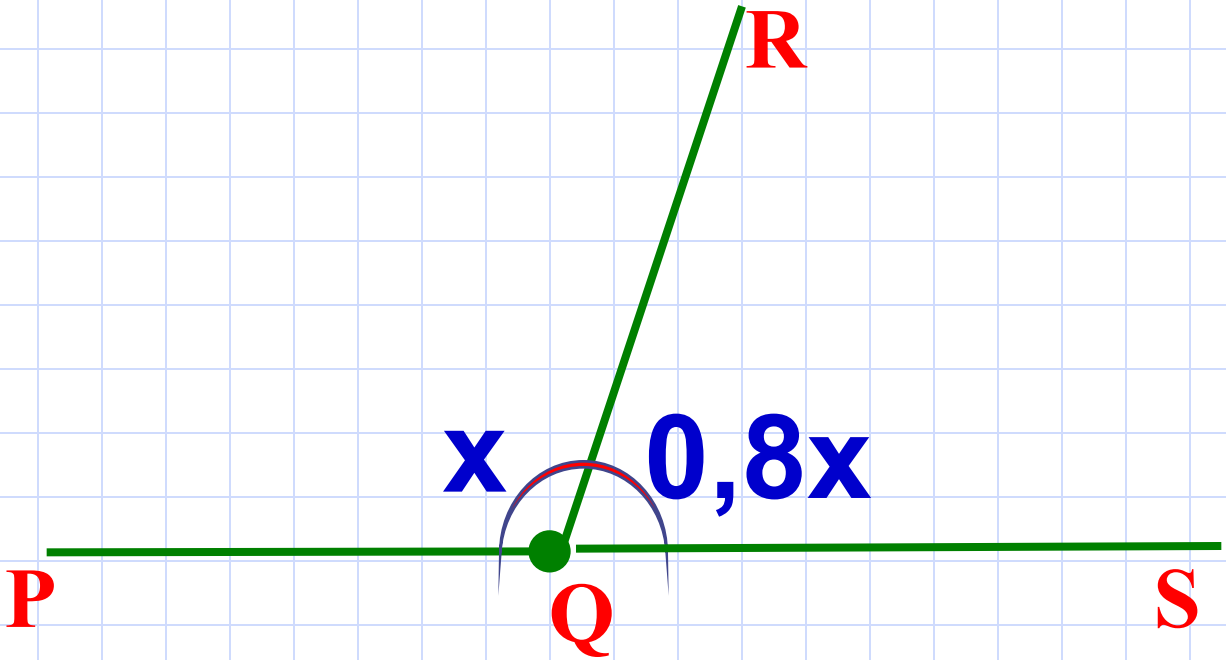

Дано: $\angle PQR$ и $\angle RQS$ – смежные,

$\angle RQS = 0{,}8\angle PQR$ → Угол RQS составляет 0,8 части угла PQR

Найдите: $\angle RQS$, $\angle PQR$

Тренировочные задания

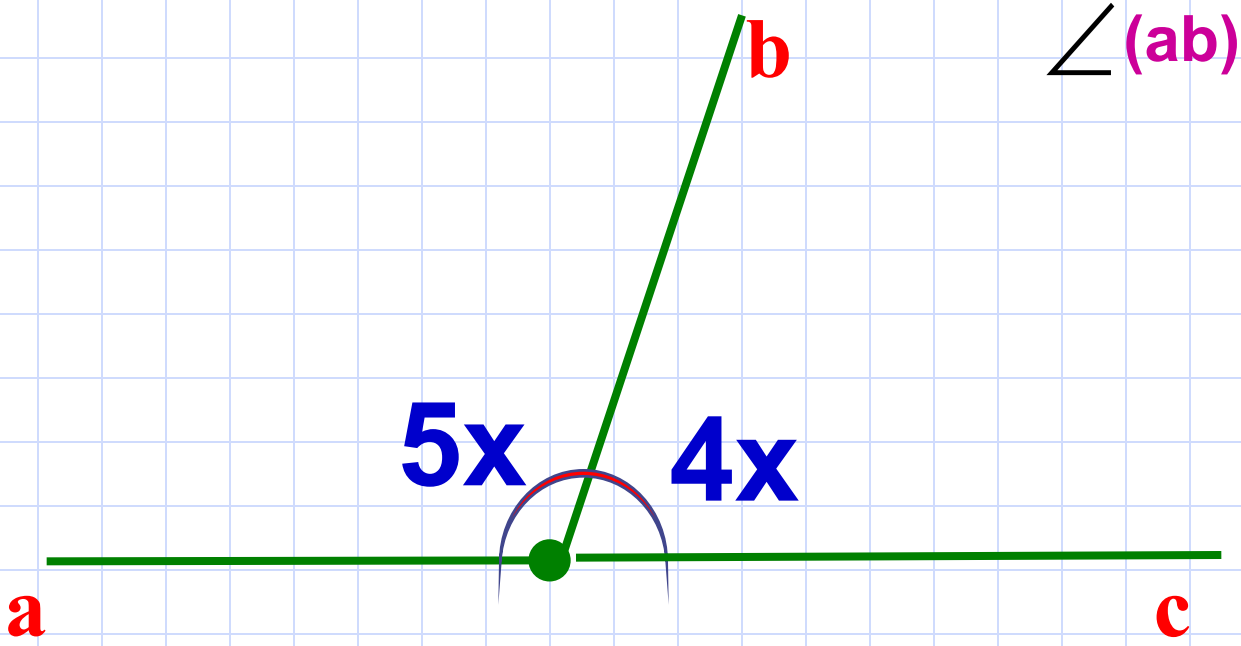

Дано: $\angle(ab)$ и $\angle(bc)$ – смежные,

$\angle(bc) : \angle(ab) = 4 : 5$ → X – 1 часть

Найдите: $\angle(ab)$, $\angle(bc)$

$\angle(bc) = 4x$

$\angle(ab) = 5x$