# ЗАНИМАТЕЛЬНАЯ МАТЕМАТИКА.

Подготовила воспитатель Крисанова Е. Н.

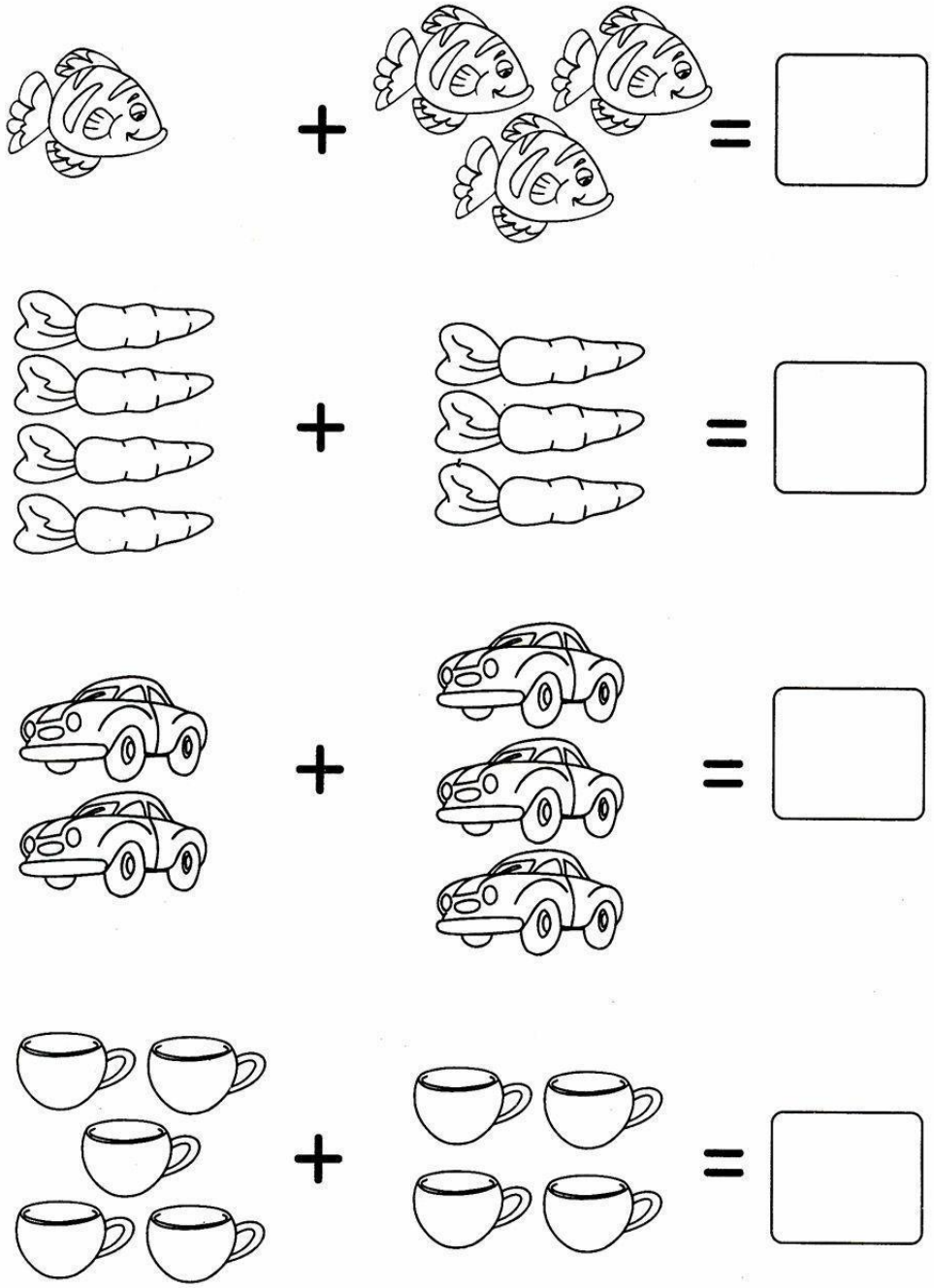

ped-kopilka.ru

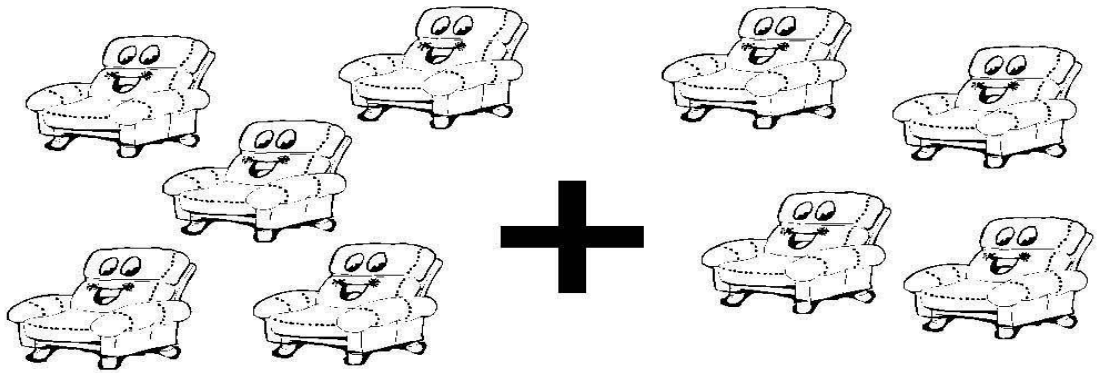

**Реши примеры, запиши ответы.**

| | | | | |
|---|---|---|---|---|
| 5 | + | 4 | = | |

**Реши примеры, запиши ответы.**

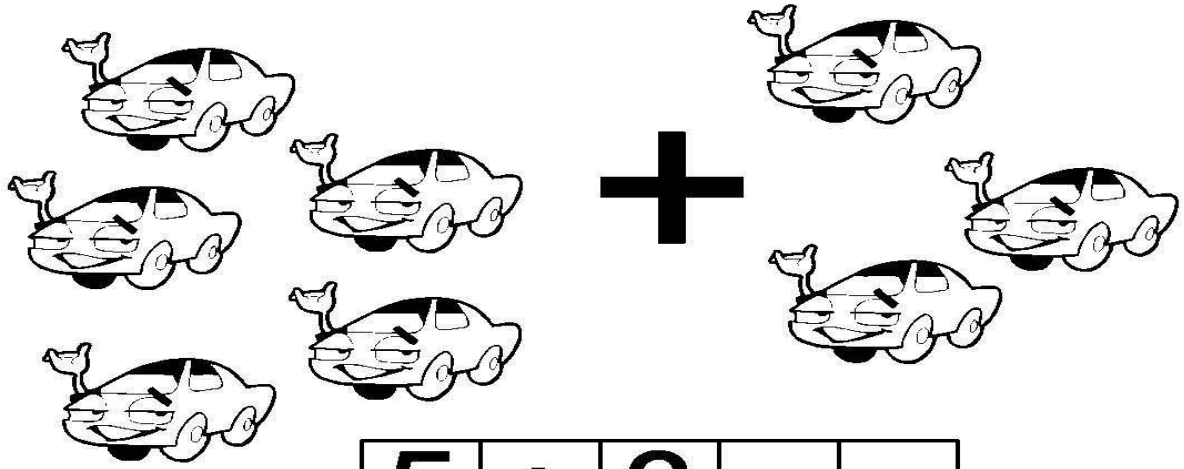

| | | | | |
|---|---|---|---|---|
| 5 | + | 3 | = | |

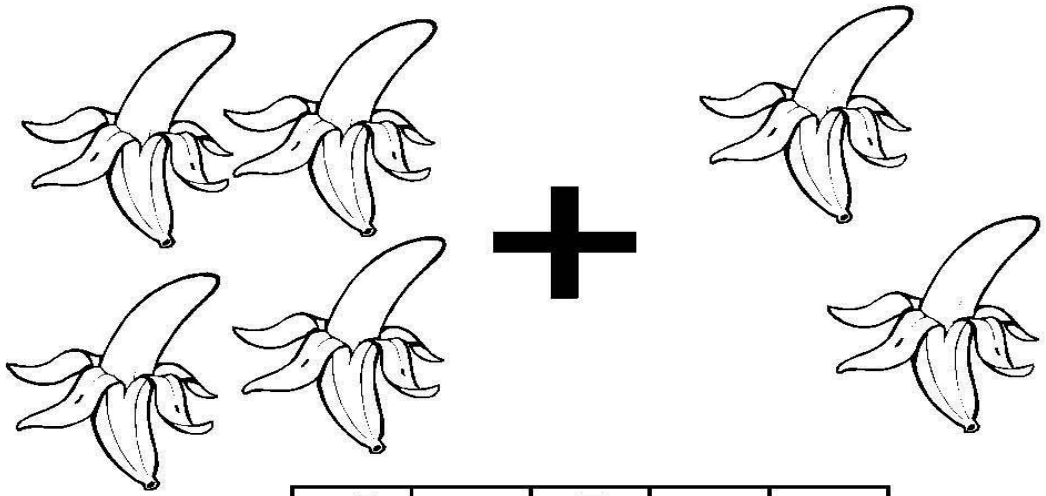

| | | | | |
|---|---|---|---|---|
| 4 | + | 2 | = | |

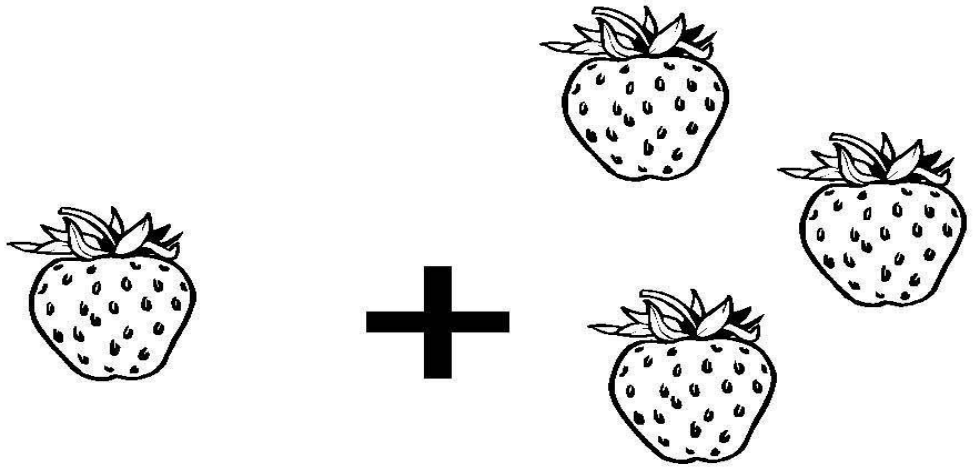

| | | | | |
|---|---|---|---|---|
| 1 | + | 3 | = | |

Реши задачи. Запиши решения.

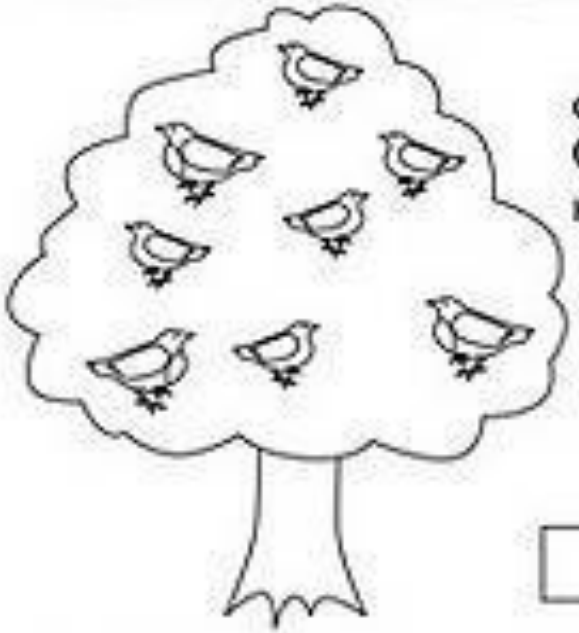

На дереве сидели три снегиря и пять синиц. Сколько всего птиц сидели на дереве?

| | | | | |
|---|---|---|---|---|
| | + | | = | |

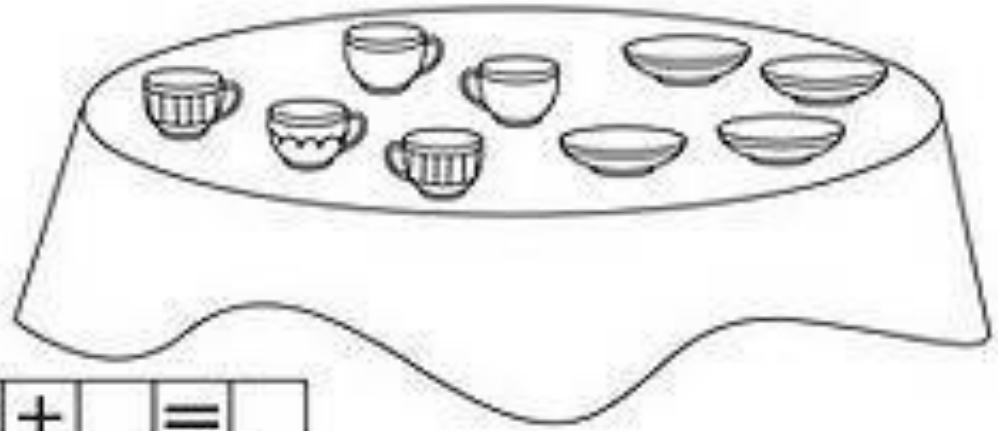

На столе стояло пять чашек и четыре тарелки. Сколько всего посуды стояло на столе?

| | | | | |
|---|---|---|---|---|
| | + | | = | |



Реши задачи. Запиши решения.

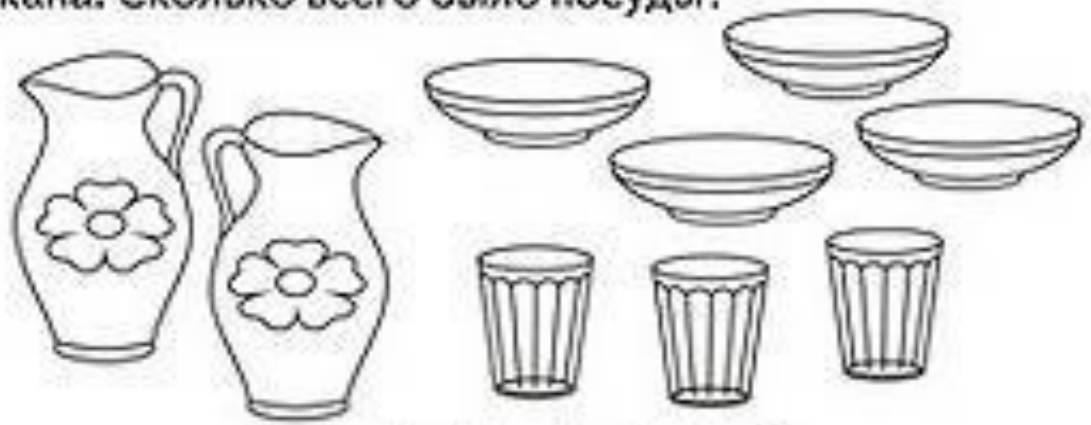

На столе стояло два кувшина, четыре тарелки и три стакана. Сколько всего было посуды?

| | | | | | | |
|---|---|---|---|---|---|---|
| | + | | + | | = | |

У белки две шишки, пять грибов и один орех. Сколько всего запасов было у белки?

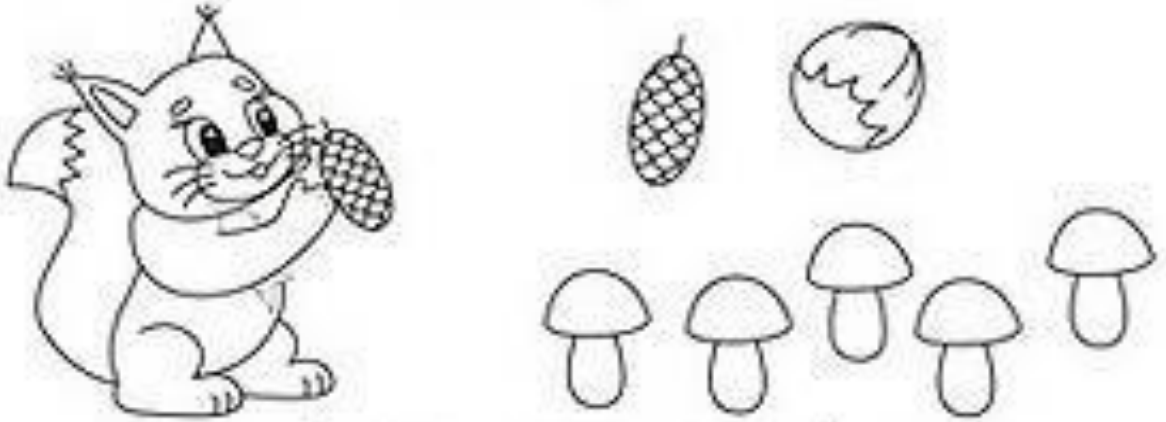

| | | | | | | |
|---|---|---|---|---|---|---|
| | + | | + | | = | |

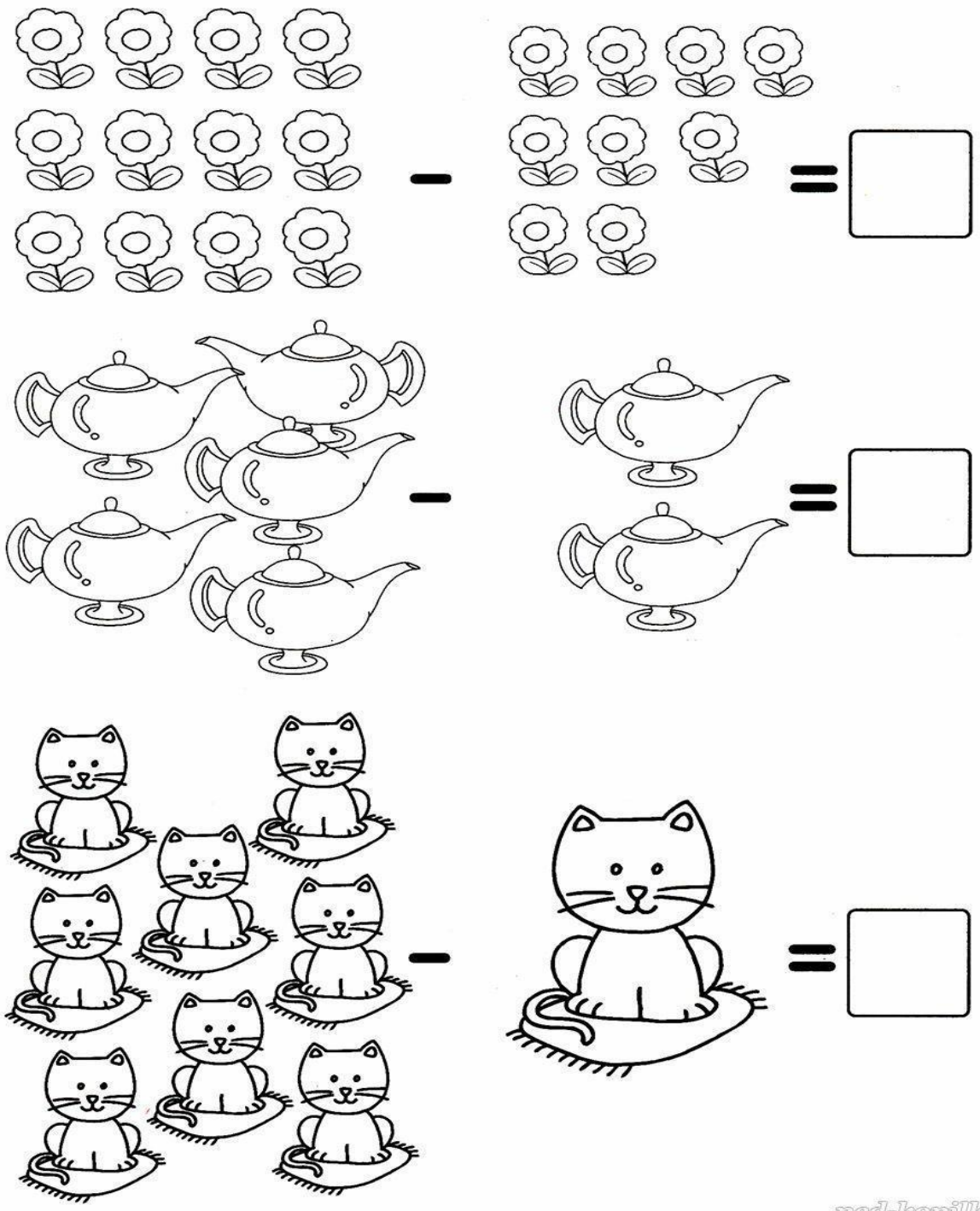

ped-kopilka.ru