Тема урока:

- **«Магнитное поле и его графическое изображение. Неоднородное и однородное магнитное поле».**

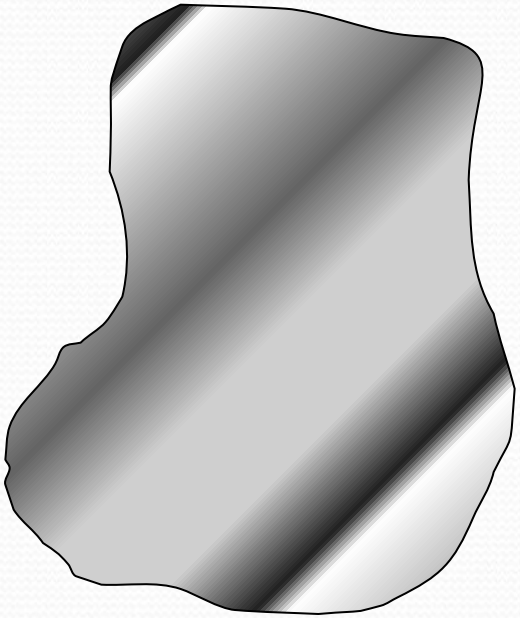

Слово «магнит» произошло от названия города Магнессии (теперь это город Маниса в Турции).

«камень Геркулеса». «любящий камень», «мудрое железо», и «царственный камень»

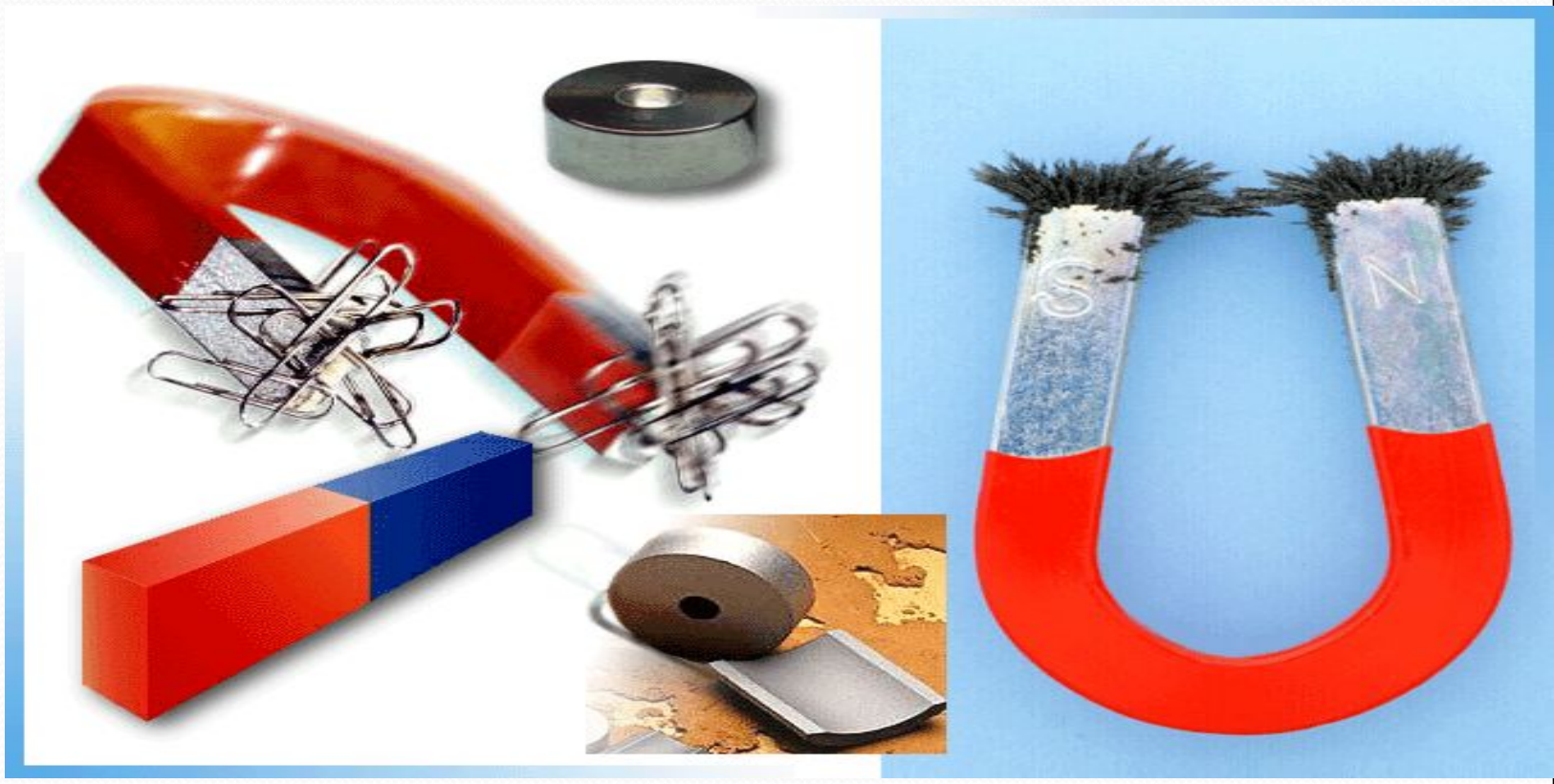

Магнит обладает на разных участках различной притягивающей силой, на полюсах эта сила наиболее заметна.

Земной шар – большой магнит.

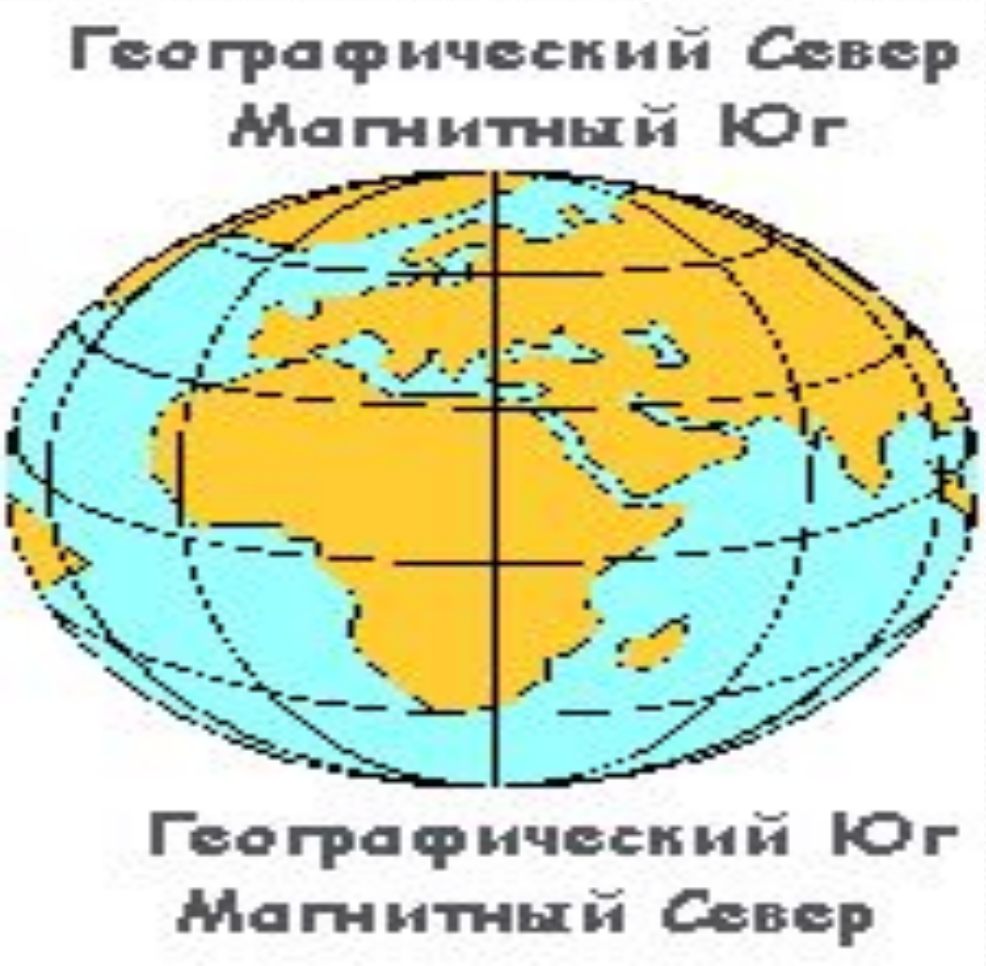

Опыт Эрстеда 1820 г.

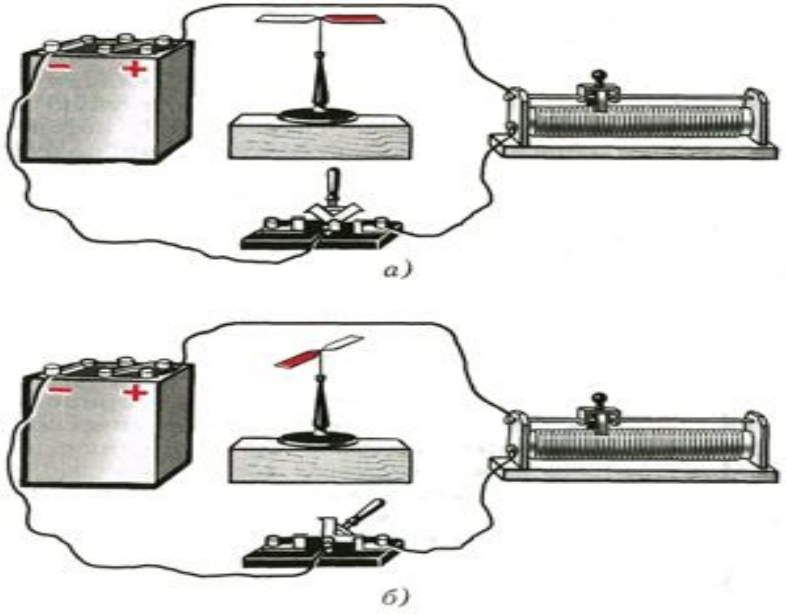

О чем говорит отклонение магнитной стрелки при замыкании электрической цепи?

Вокруг проводника с током существует магнитное поле. На него – то и реагирует магнитная стрелка. Источником магнитного поля являются движущиеся электрические заряды или токи.

Опыт по обнаружению магнитного поля тока

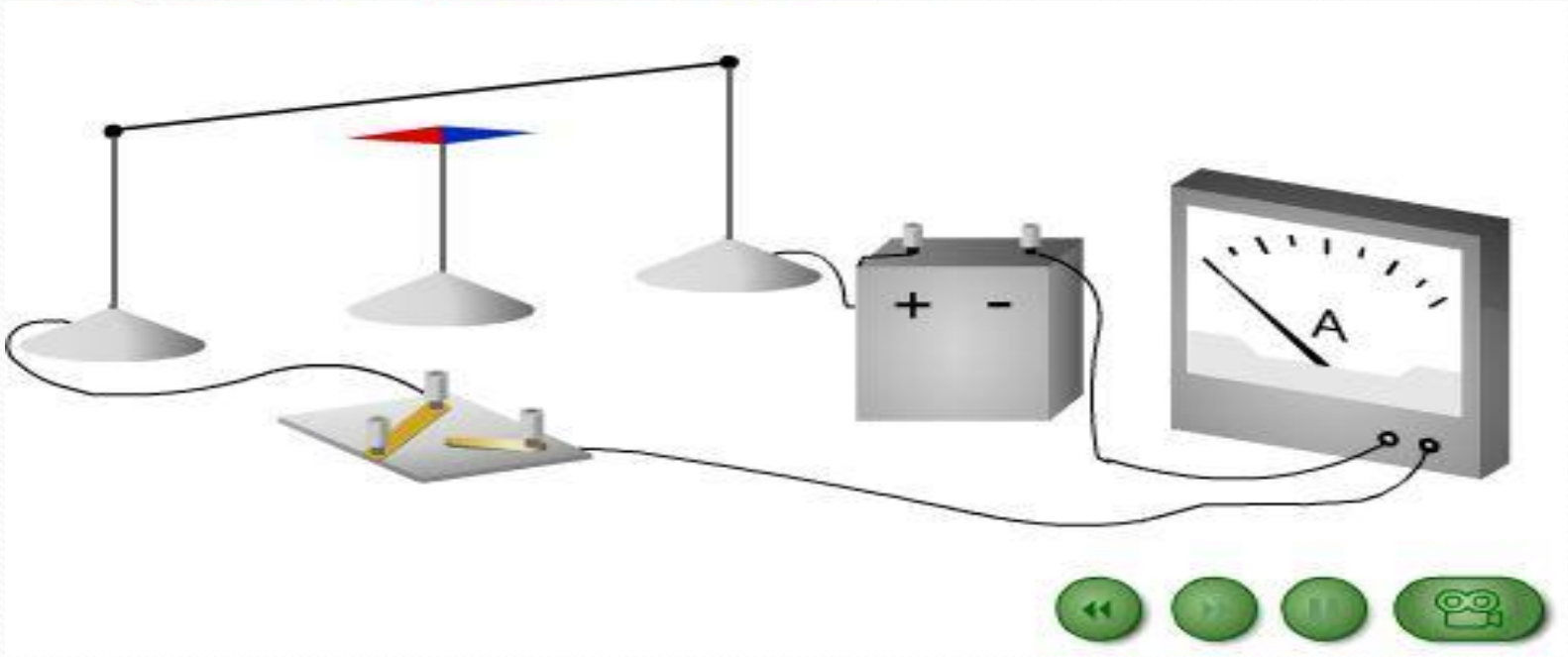

Расположим вблизи проводника магнитную стрелочку.

Ответим на вопрос:

Как взаимодействуют проводник с током и магнитная стрелка?

Опыт по обнаружению магнитного поля тока

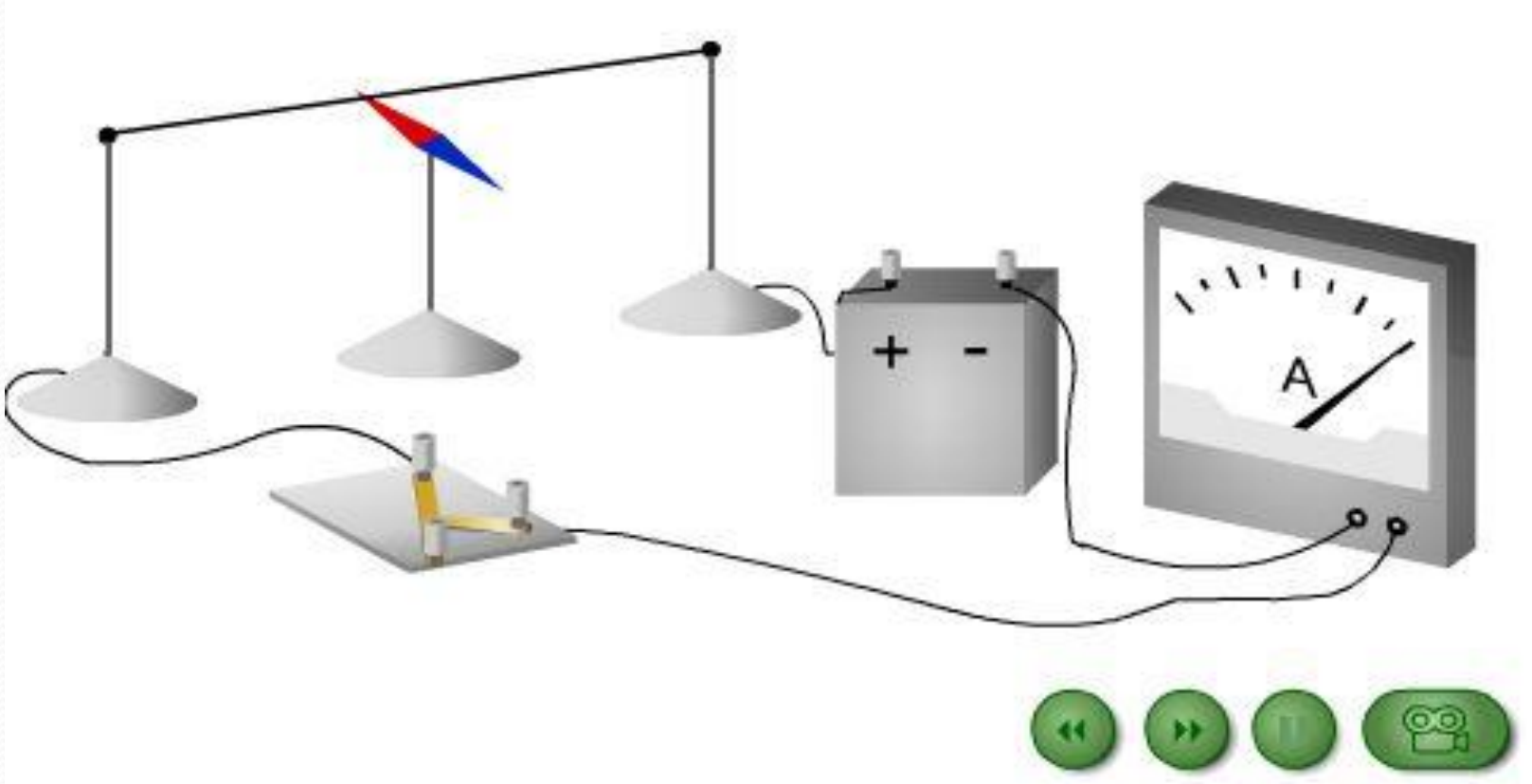

При замыкании цепи…

Опыт по обнаружению магнитного поля тока

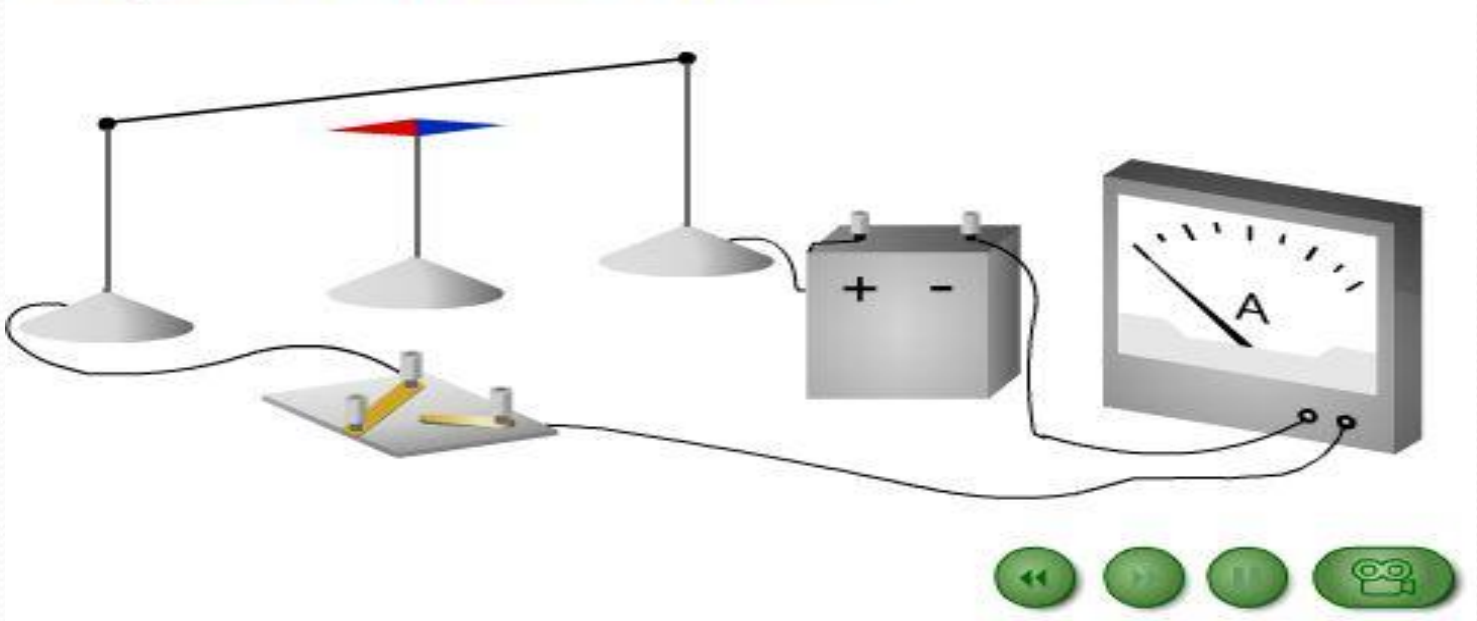

При размыкании цепи…

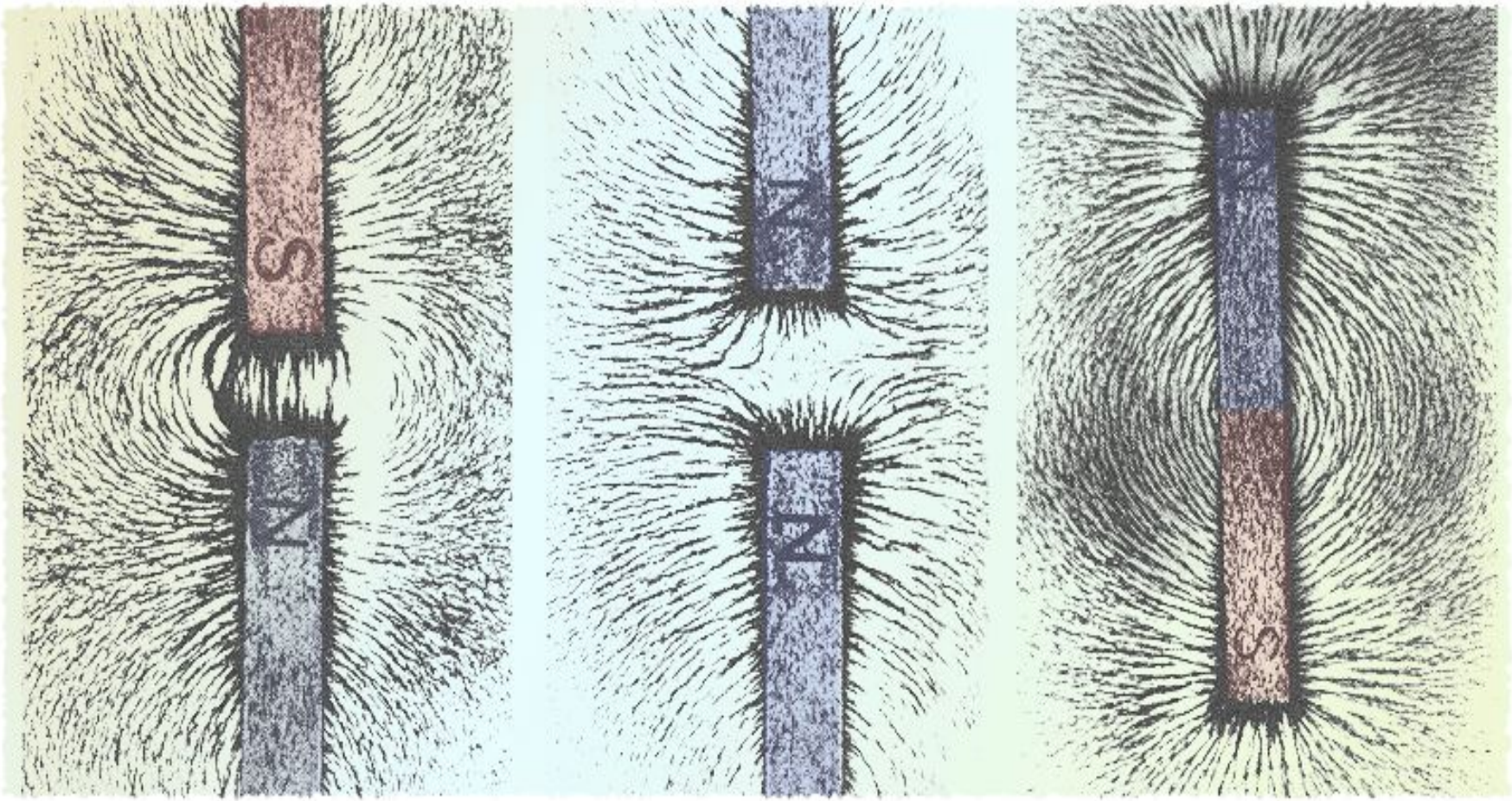

<u>Проводник с током и магнитная стрелка взаимодействуют друг с другом</u>

N
S
N
N
S
S

Источником магнитного поля являются:

а) движущиеся электрические заряды;

б) полосовой магнит, дугообразный магнит.

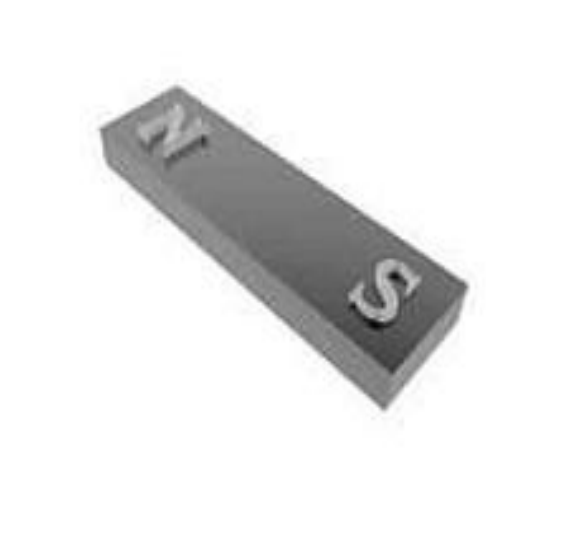

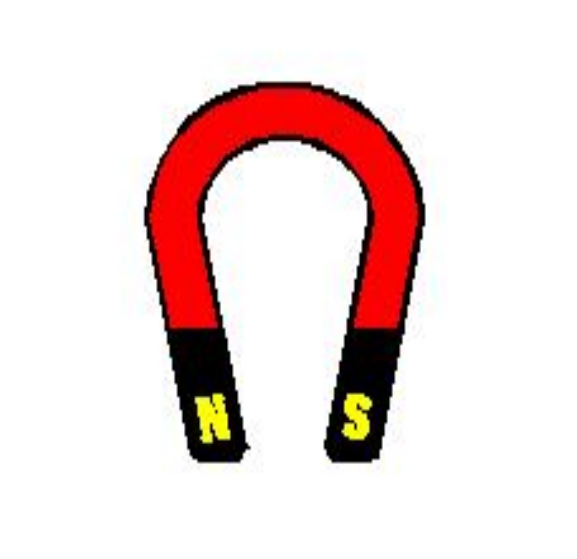

Все магниты имеют два вида полюсов.

Эти полюса называются *южным (S)* и *северным (N)*.

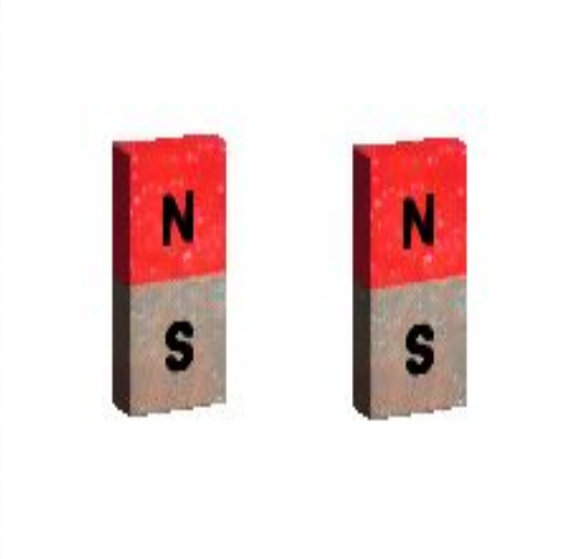

Силовые линии магнитного поля полосового магнита

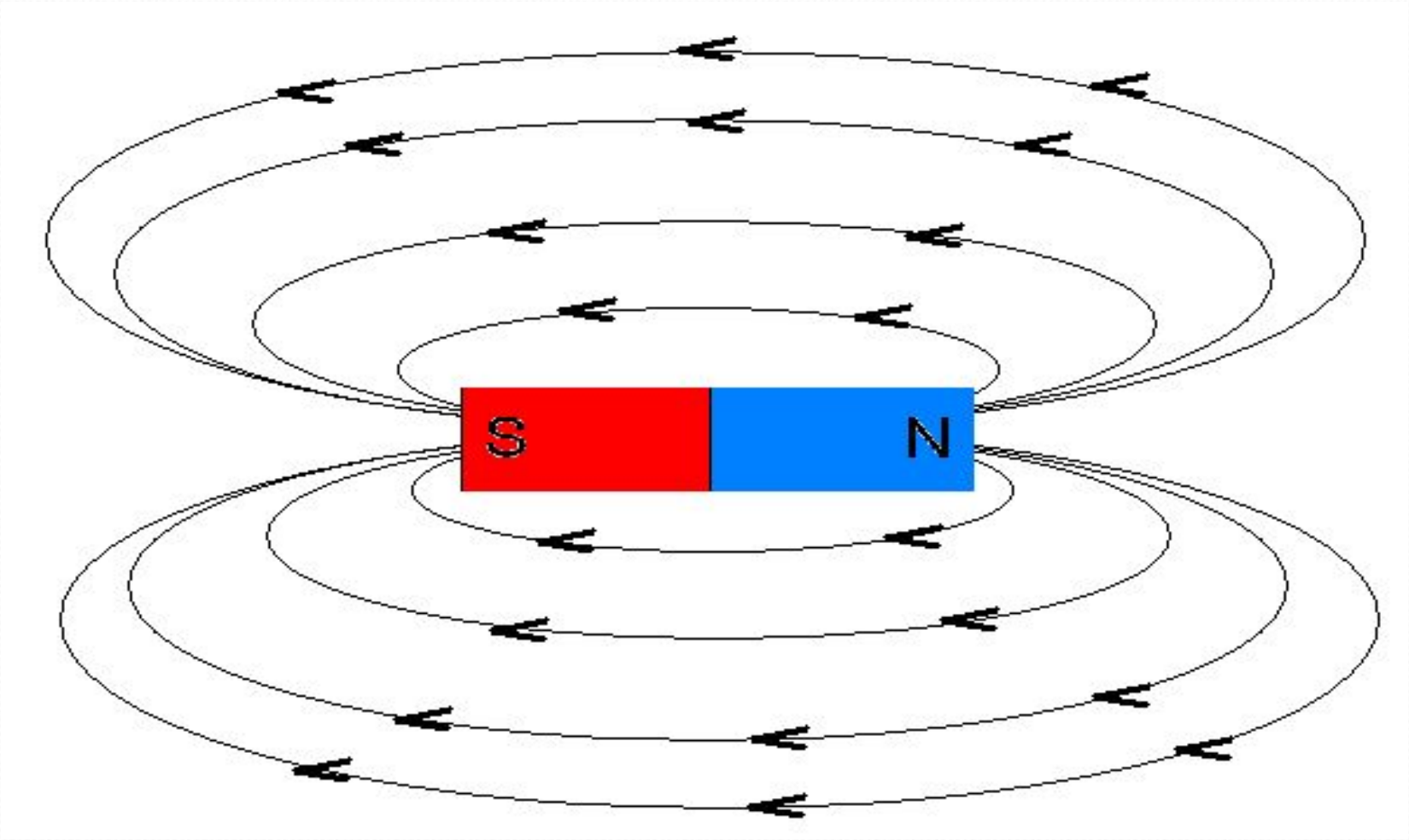

Графическое изображение магнитного поля тока

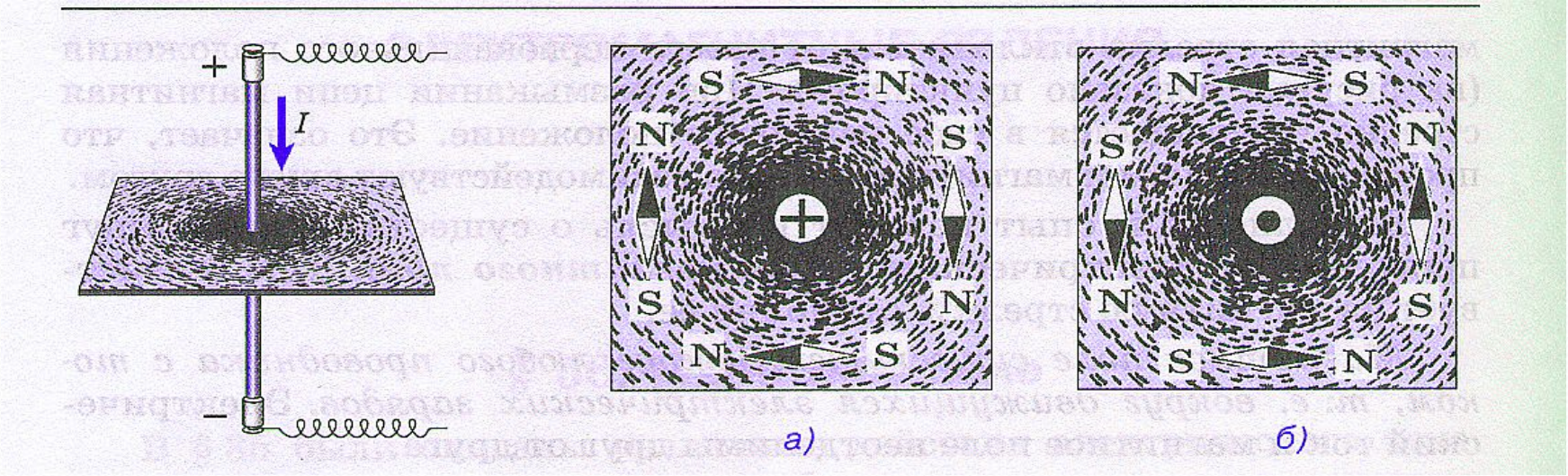

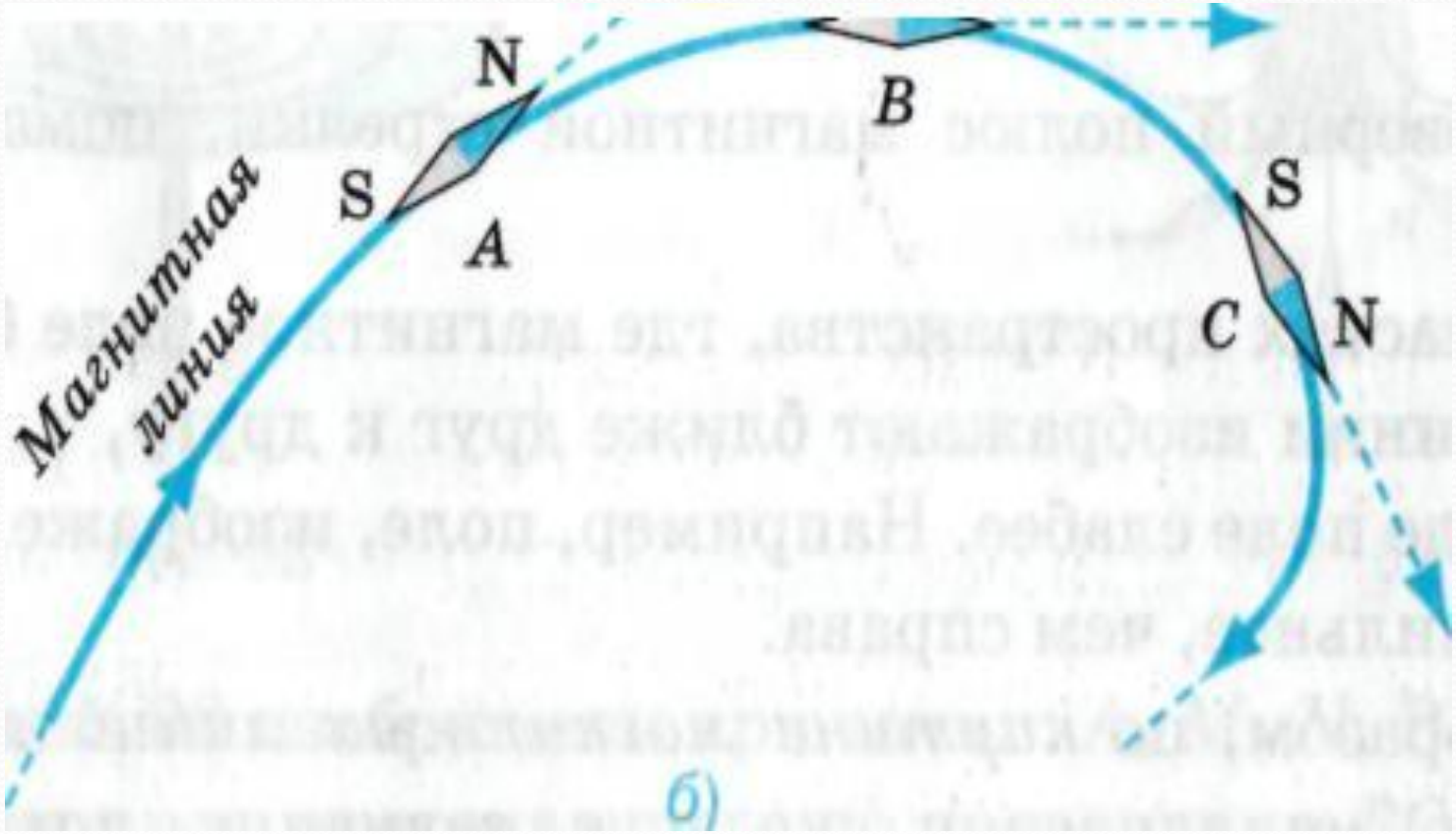

Линии вдоль которых в магнитном поле располагаются оси маленьких магнитных стрелок, называются ***линиями магнитного поля***.

Магнитные линии магнитного поля тока представляют собой ***замкнутые кривые***, охватывающие проводник

Направление, которое указывает ***северный полюс*** магнитной стрелки в каждой точке поля, принято за направление магнитных линей магнитного поля.

N
B
S
A
S
C
N
Магнитная линия
б)

Магнитные линии являются замкнутыми.

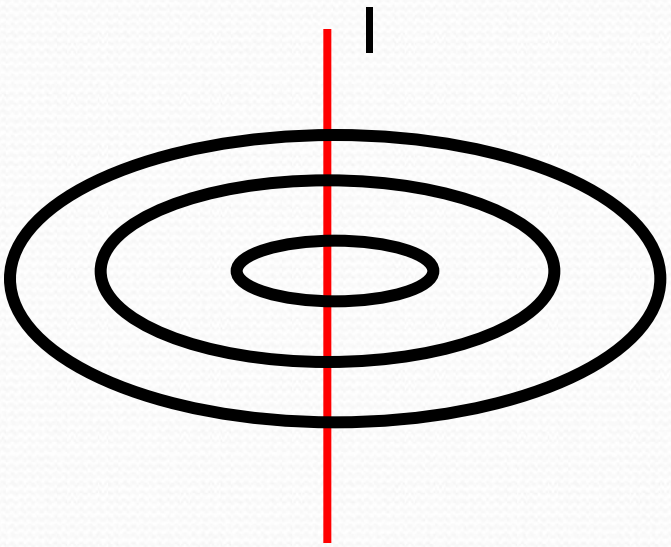

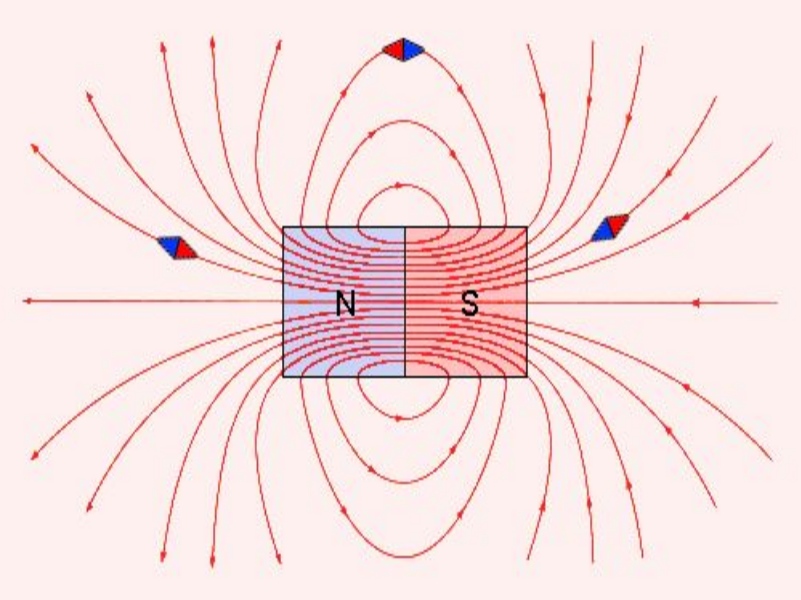

Магнитные линии прямого проводника с током.

За направление магнитной линии условно принимают направление, которое указывает северный полюс магнитной стрелки, помещенный в эту точку.

Магнитное поле катушки и постоянного магнита

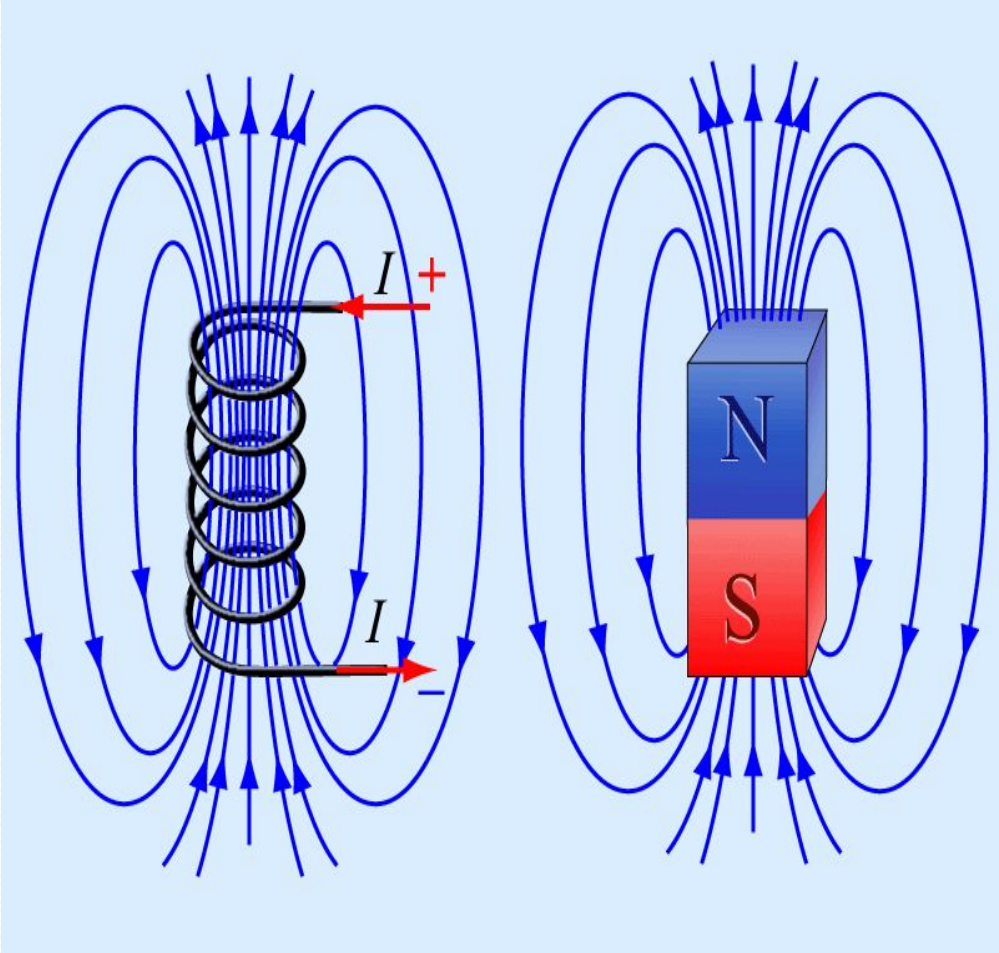

Катушка с током, как и магнитная стрелка имеет 2 полюса – северный и южный.

Магнитное действие катушки тем сильнее, чем больше витков в ней.

При увеличении силы тока магнитное поле катушки усиливается.

Магнитные линии прямолинейного проводника с током.

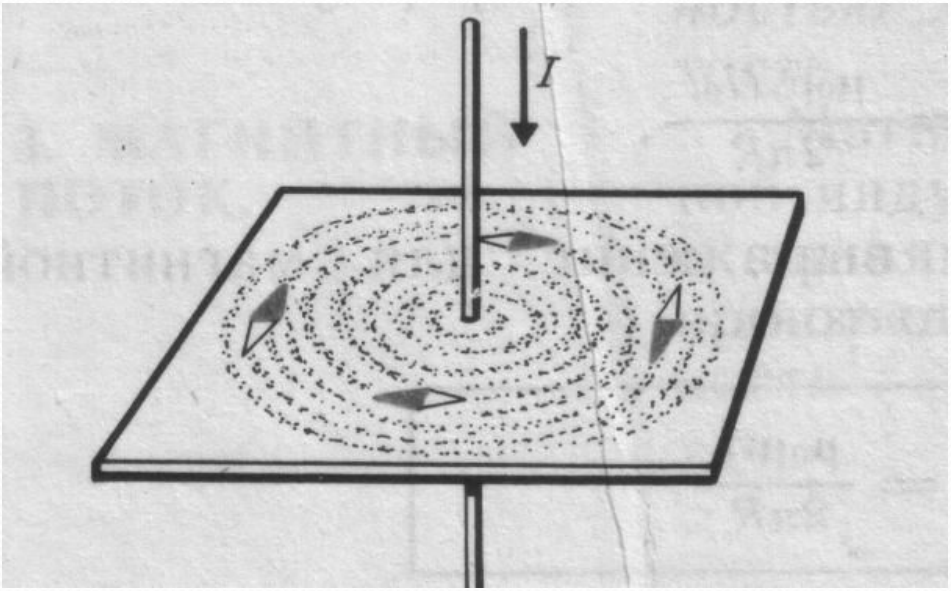

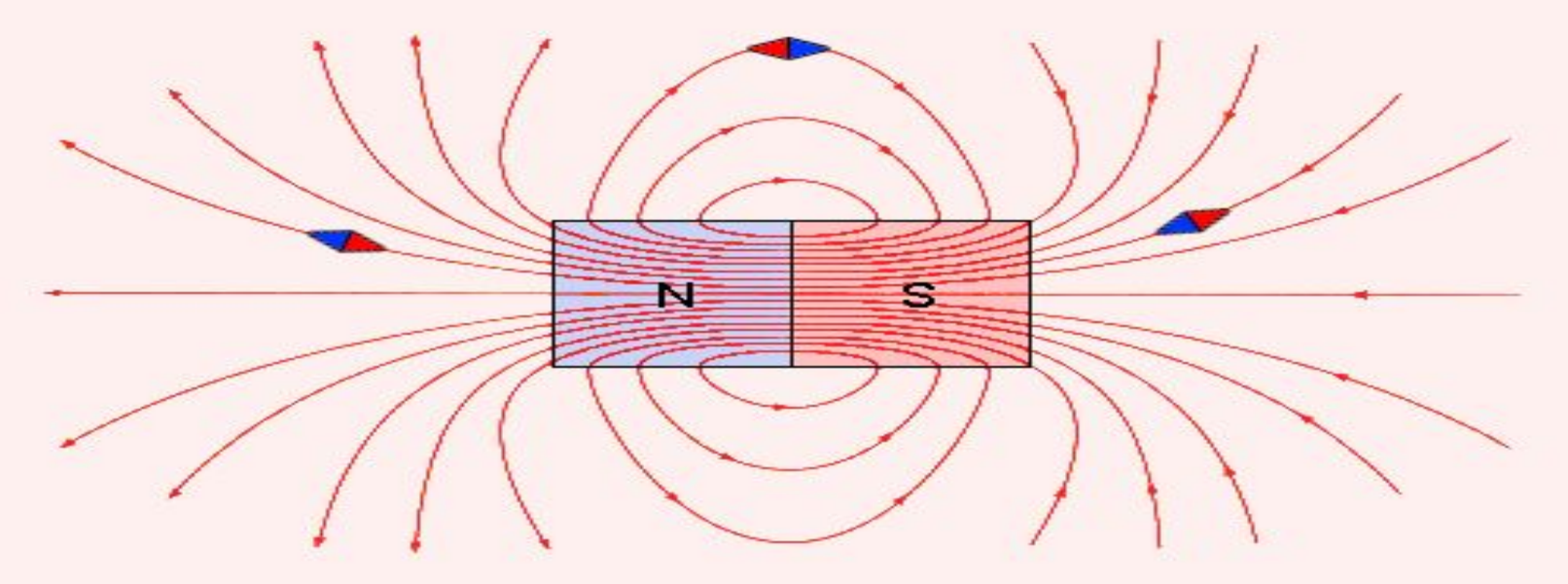

Для наглядного представления магнитного поля используют магнитные линии.

Магнитные линии – это воображаемые линии, вдоль которых расположились бы маленькие магнитные стрелки, помещенные в магнитное поле

Магнитное поле

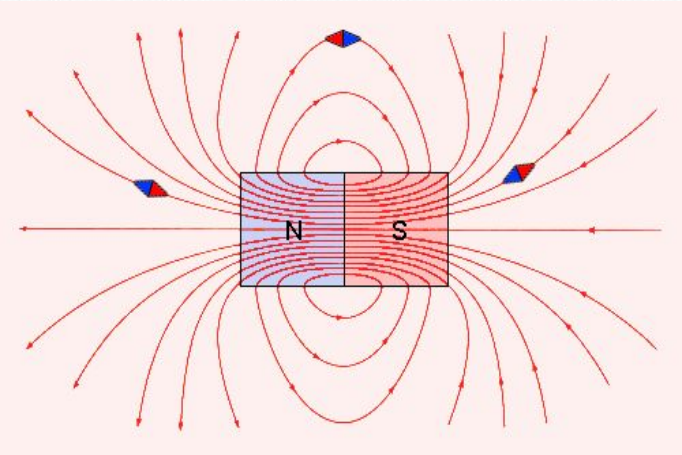

Неоднородное.

Магнитные линии искривлены их густота меняется от точки к точке.

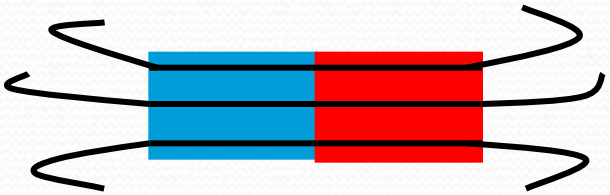

Однородное.

Магнитные линии параллельны друг другу и расположены с одинаковой густотой (например, внутри постоянного магнита).

Что нужно знать о магнитных линиях?

- 1.Магнитные линии – замкнутые кривые, поэтому МП называют вихревым. Это означает, что в природе не существует магнитных зарядов. 2. Чем гуще расположены магнитные линии, тем МП сильнее.
- 3.Если магнитные линии расположены параллельно друг другу с одинаковой густотой, то такое МП называют однородным.
- 4. Если магнитные линии искривлены – это значит, что сила, действующая на магнитную стрелку в разных точках МП, разная. Такое МП называют неоднородным.

Изображение однородного магнитного поля

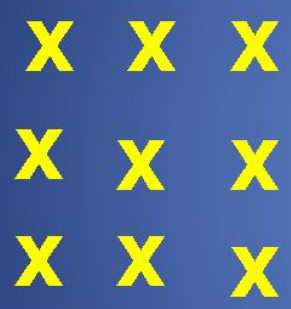

Магнитные линии направлены от нас

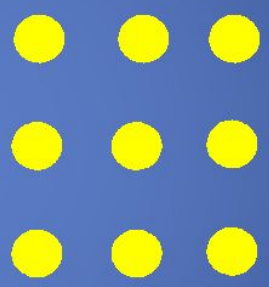

Магнитные линии направлены к нам