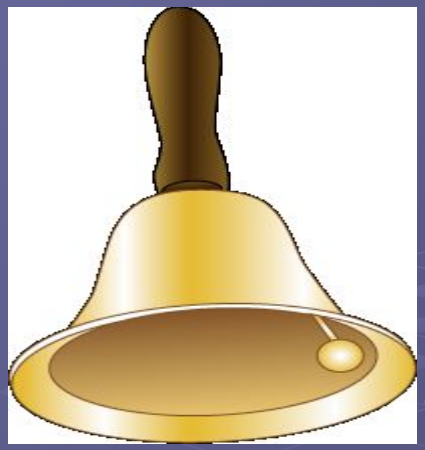

Урок

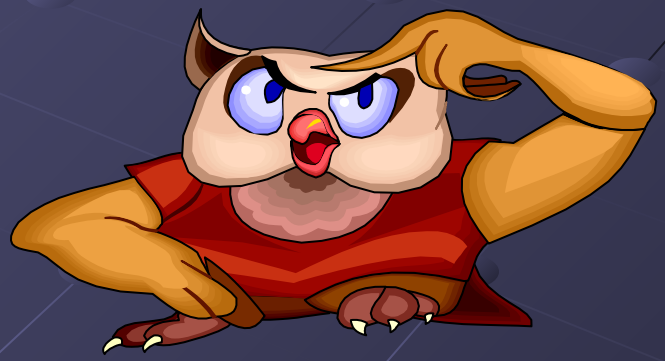

- Длина прямоугольного бассейна в 5 раз больше его ширины, причем ширина на 20 м меньше.
- Найдите площадь дна бассейна.

- Ребята измеряли шагами длину игровой площадки. У Лизы получилось 25 шагов, у Полины – 27, у Максима – 22, а у Юры – 24.
- У кого из ребят самый короткий шаг?

- Иванов, Петров, Сидоров и Козлов за контрольную работу получили оценки: «2», «3». «4», «5».
- Известно, что Петров списал у Сидорова, но сделал это не внимательно. Иванов не справился ни с с одним из заданий.
- Лучше всех решил Козлов. Какую оценку получил каждый ученик?

Многоугольники

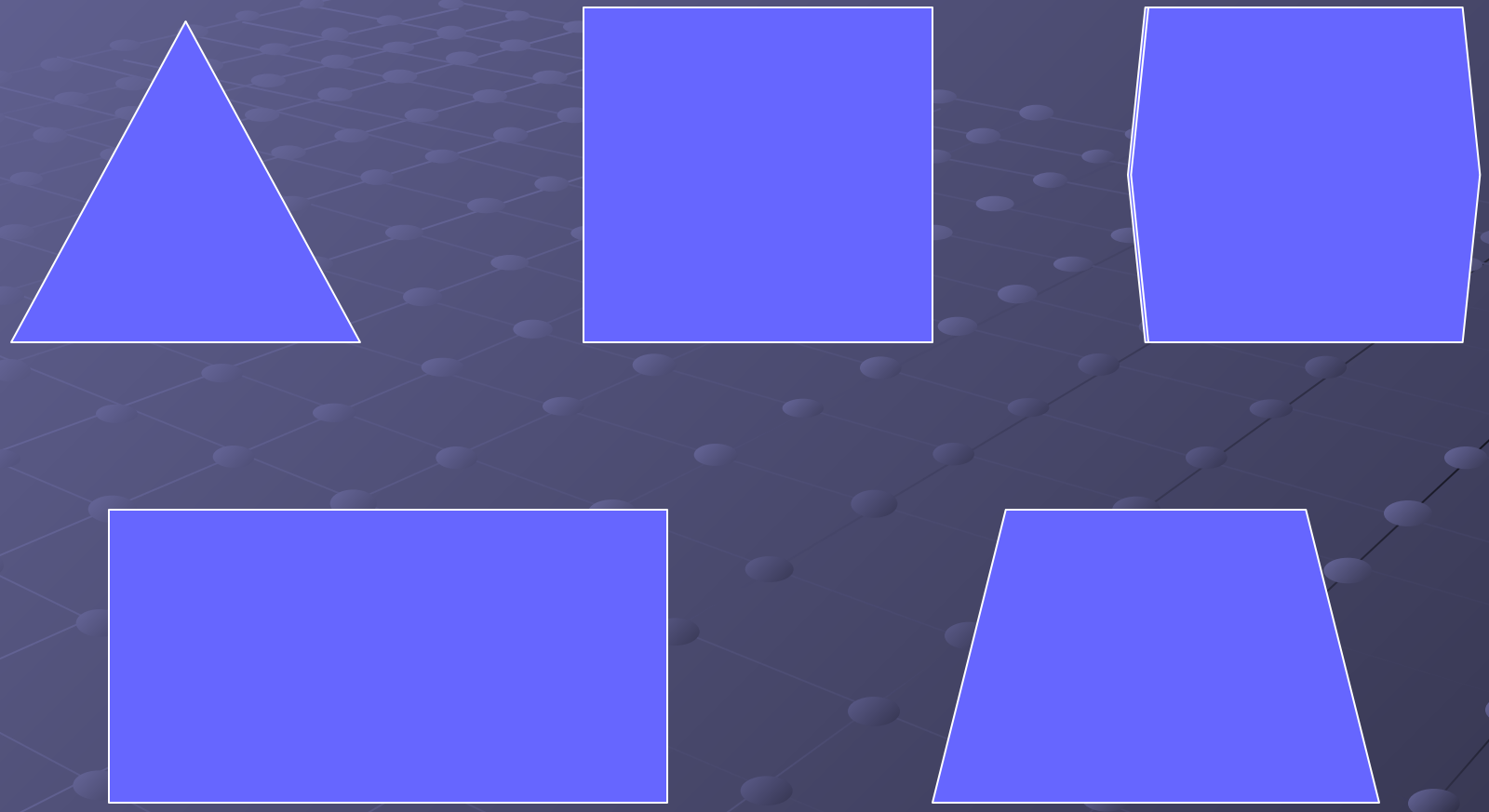

многогранник

- Что такое?
- Из каких элементов состоит?
- Как построить?

Сравниваем

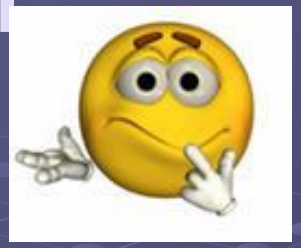

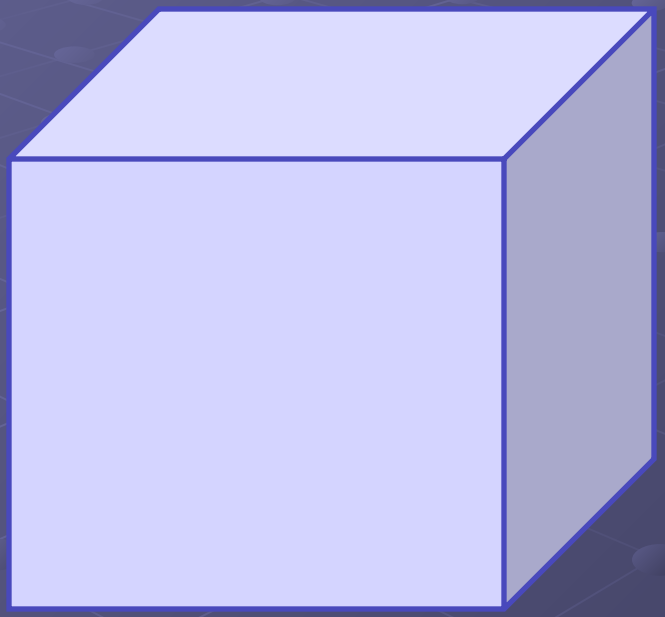

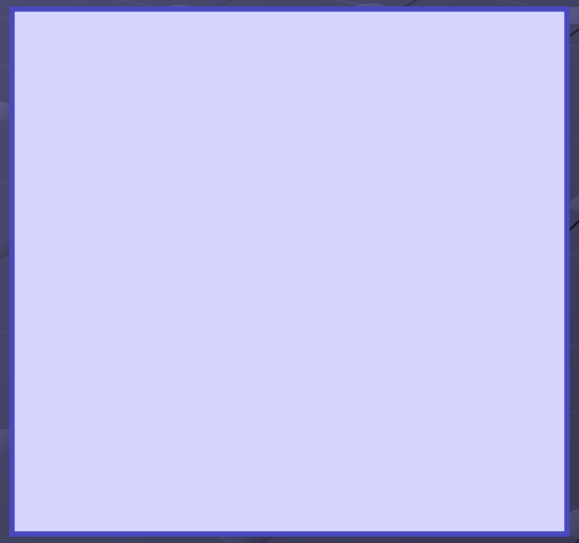

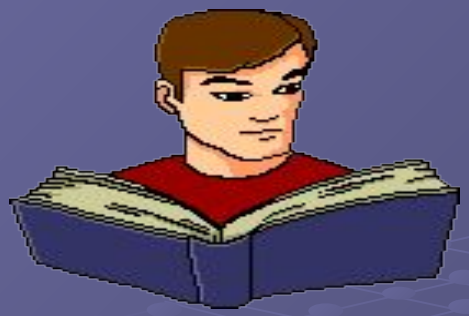

Многогранник

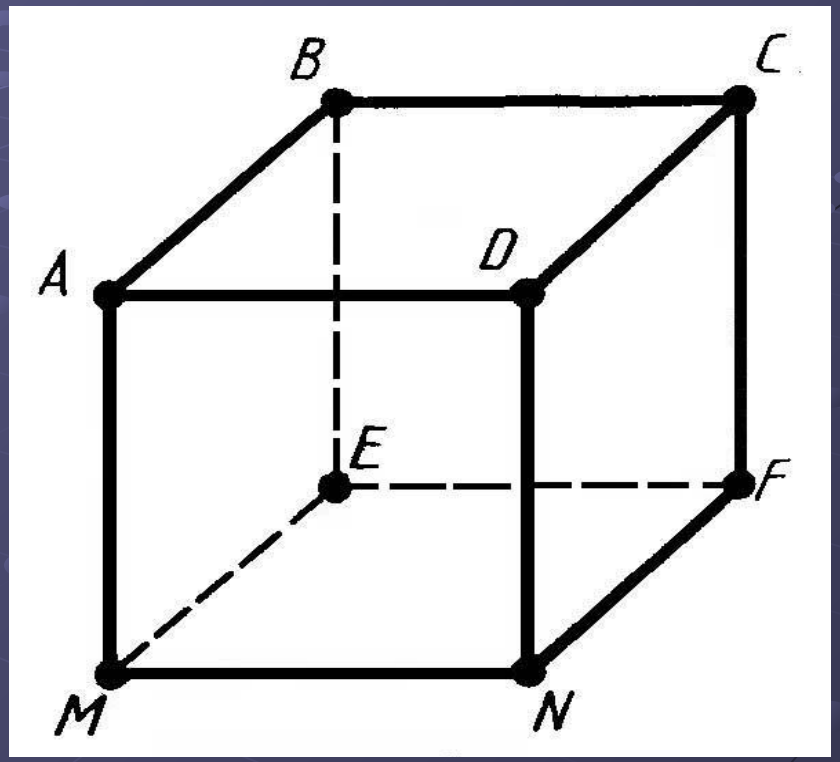

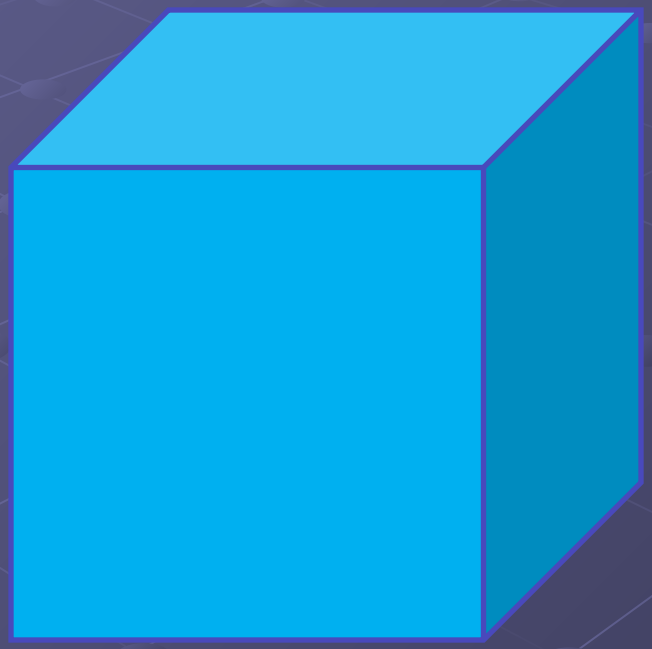

Многогранник

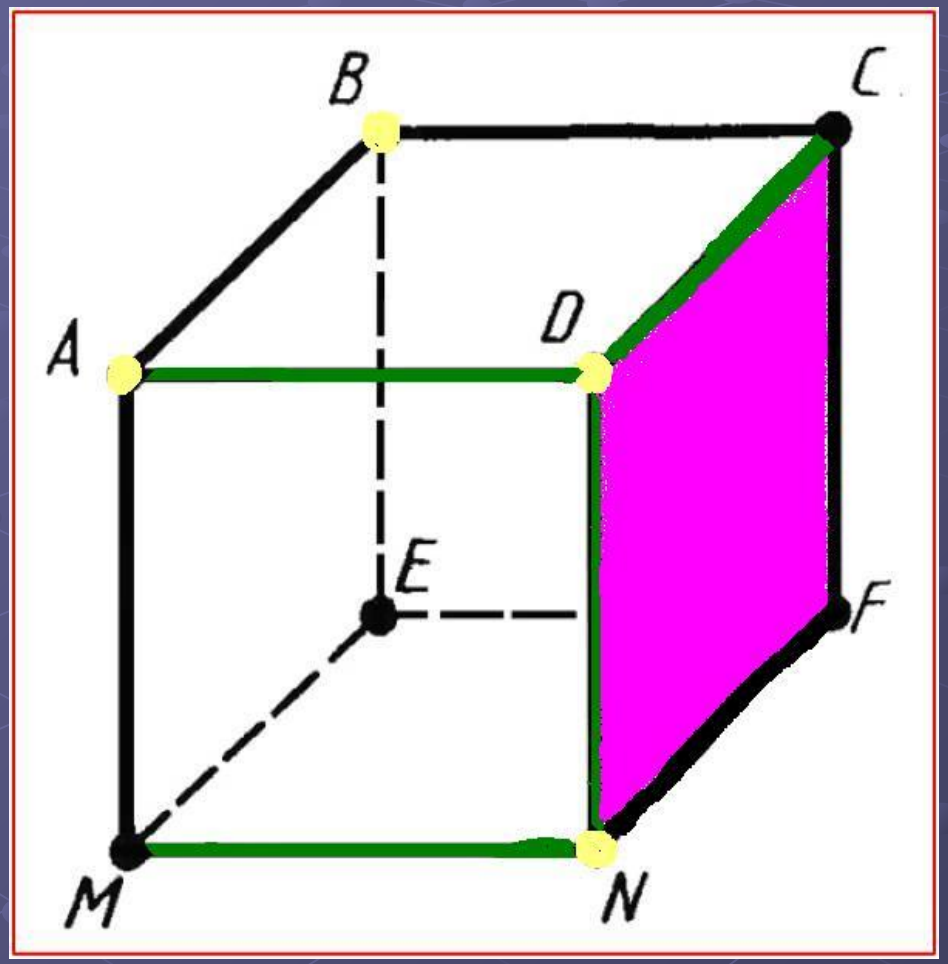

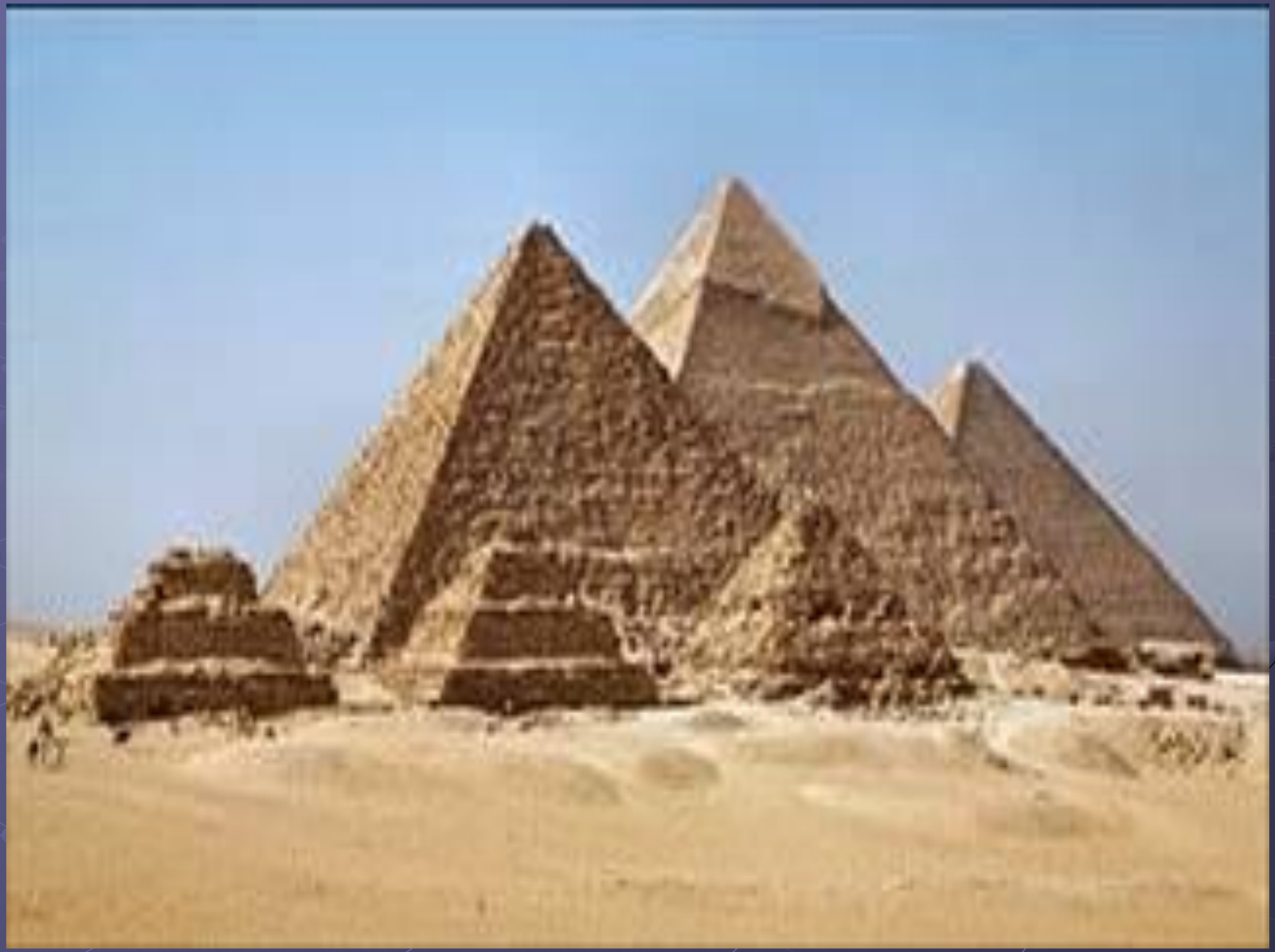

- Грани-многоугольники

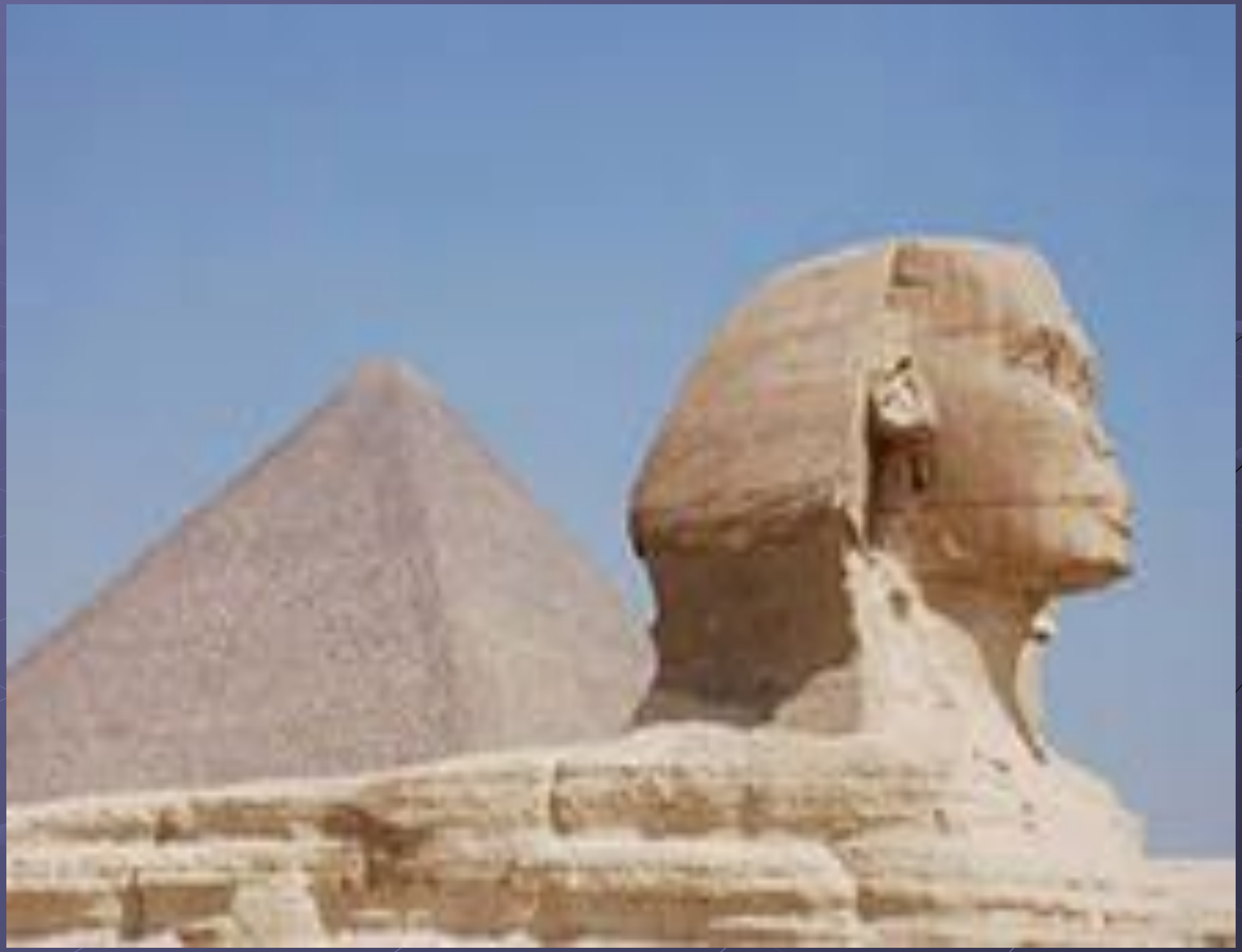

- Вершины-вершины многоугольников
- Ребра-стороны граней

Пирамида- многогранник

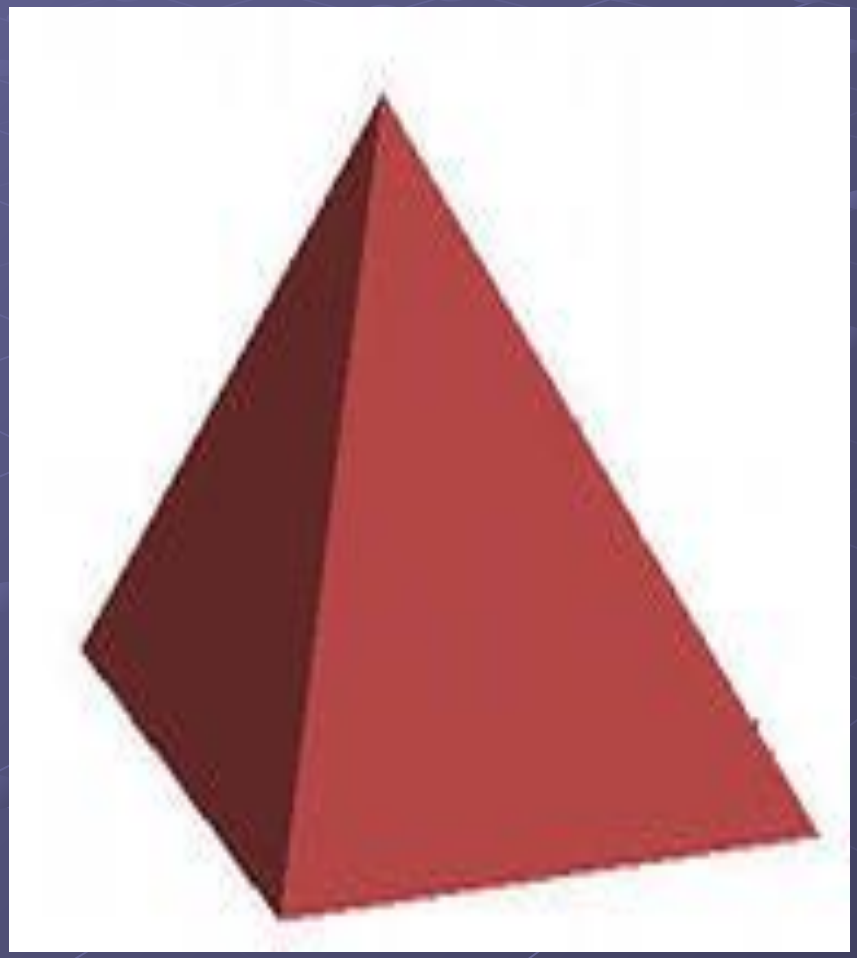

?

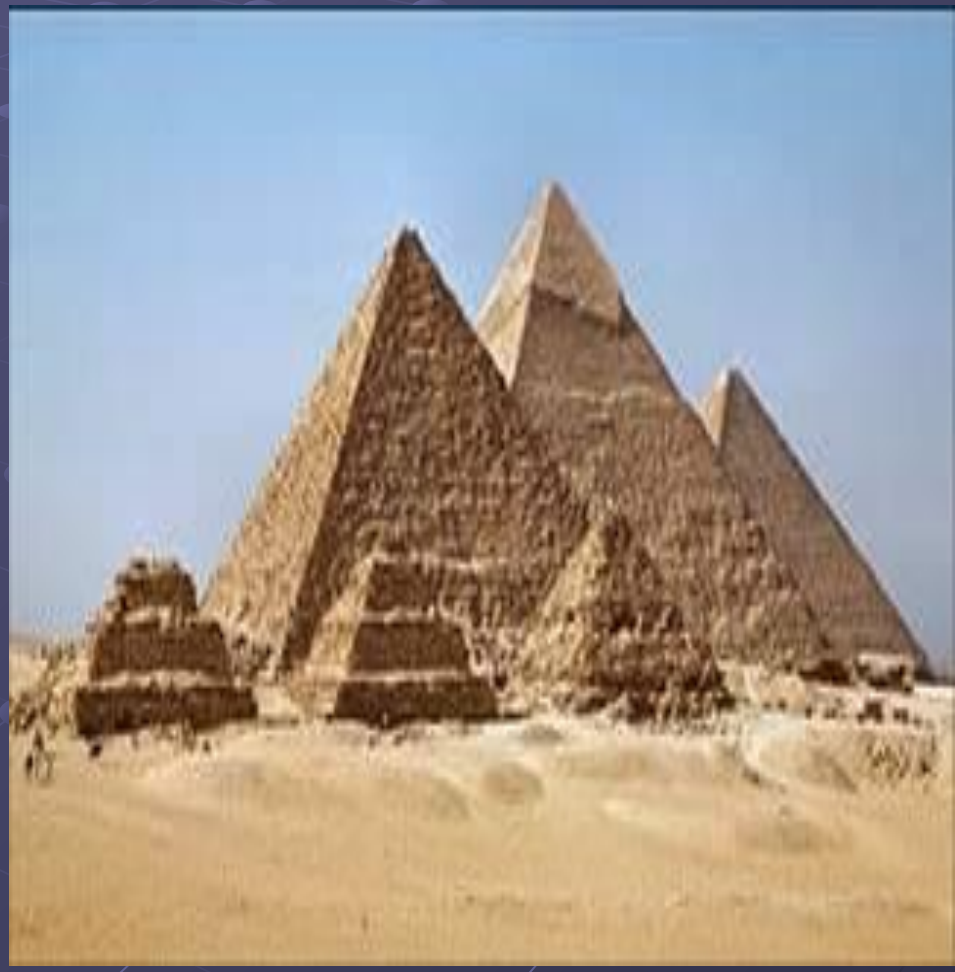

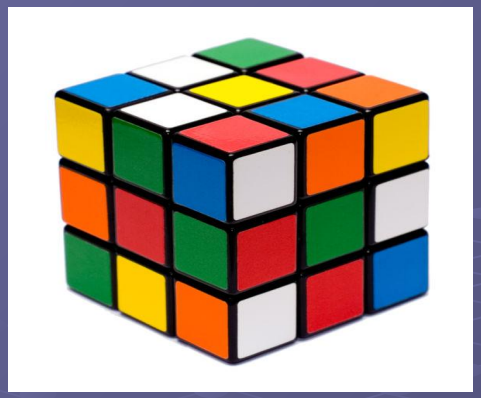

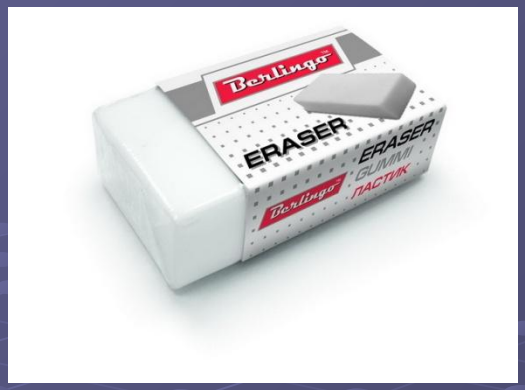

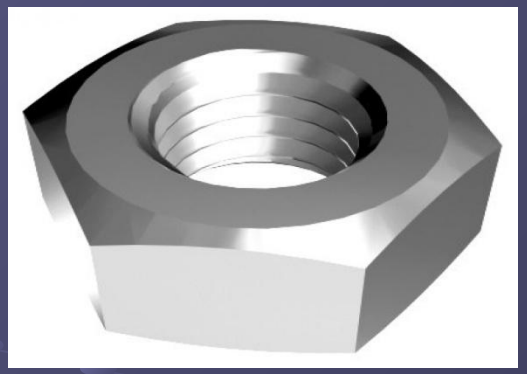

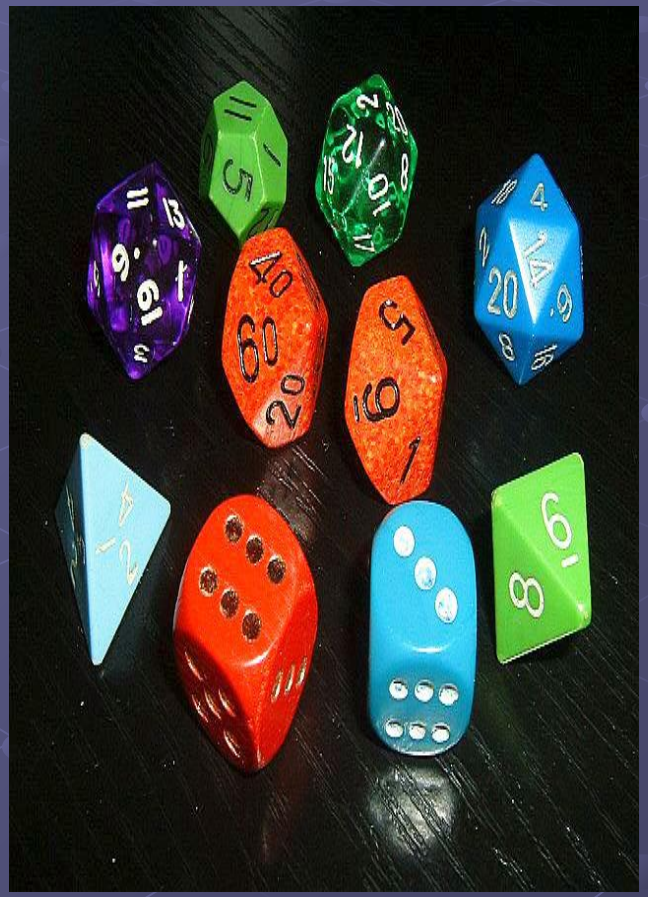

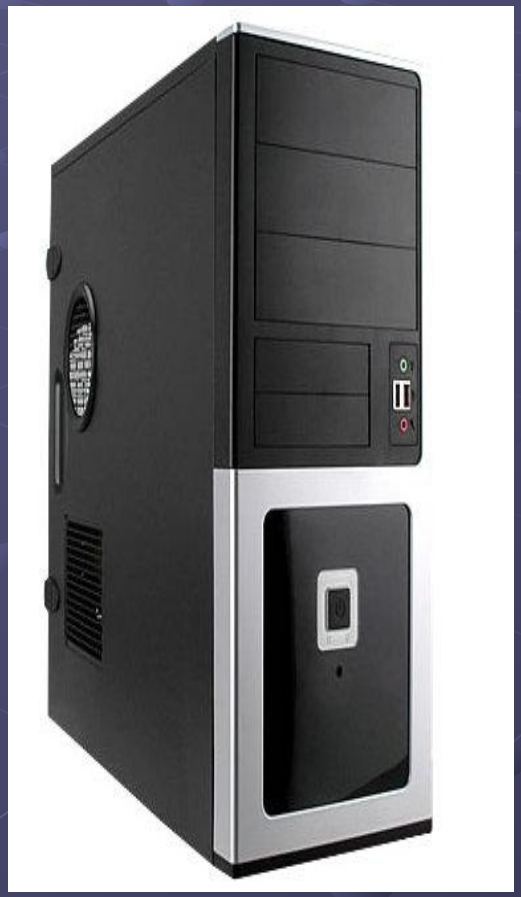

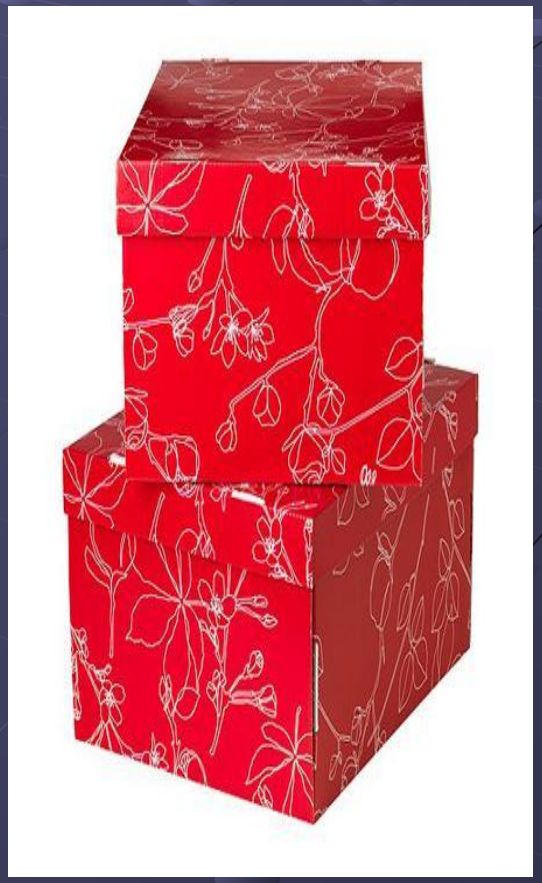

Berlingo
ERASER
ERASER
GUMMI
ПАСТИК
Berlingo