Совершенствование воображения. Развитие наглядно-образного мышления. Ребусы. Задания по перекладыванию спичек

http://panowa-ox.narod.ru/

Разминка

Какого цвета?

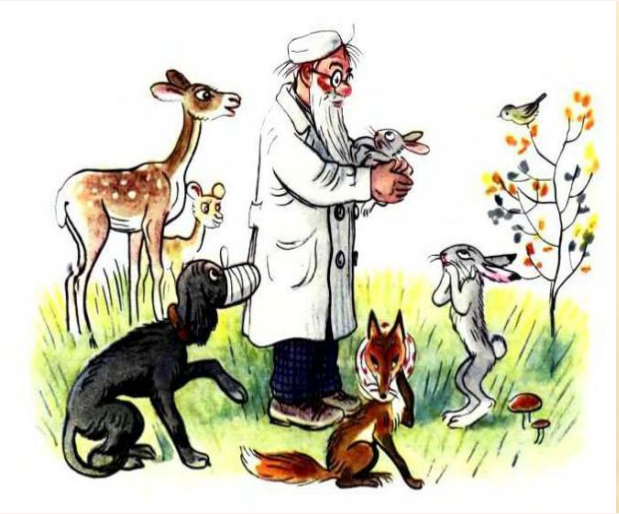

Козлик, живший у бабушки.

Кузнечик, сидевший в траве.

Убивший дедушку лопатой.

Вагон, который бежит, качается

Пудель в рассказе Куприна.

Бим, у которого черное ухо.

Апельсин в переводе на английский.

Шапочка у девочки, несшей бабушке пирожки.

Шейка у уточки из сказки Мамина-Сибиряка.

Халат, у того, кто сидел под деревом и лечил животных.

http://panowa-ox.narod.ru/

Совершенствование воображения

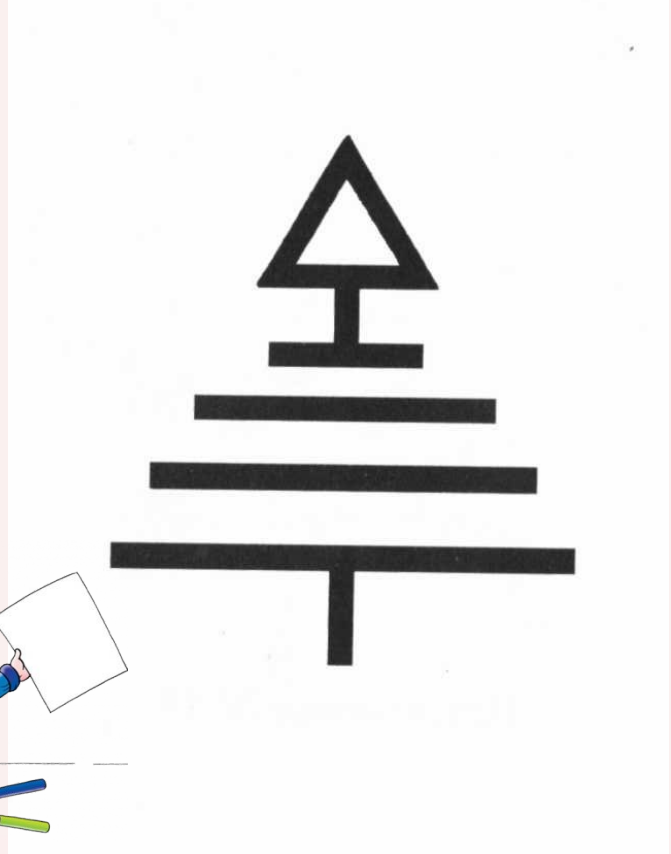

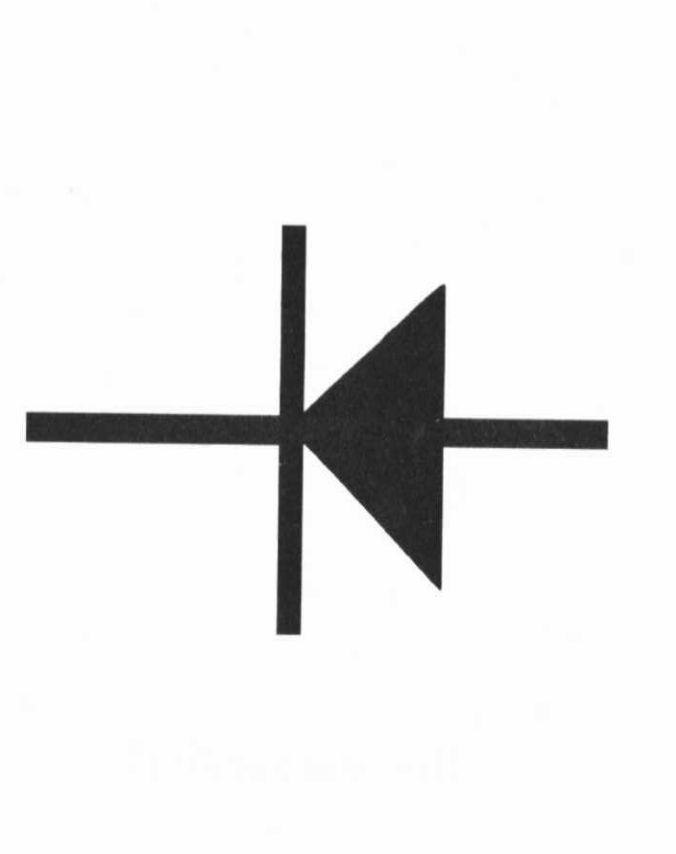

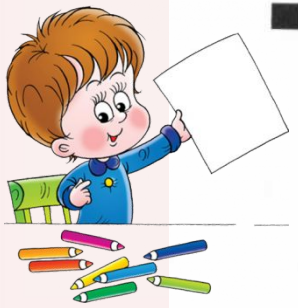

Запомните изображения и нарисуй как можно точнее. Попытайся дорисовать эти фигуры до какого – либо целого изображения.

http://panowa-ox.narod.ru/

Работа с изографами

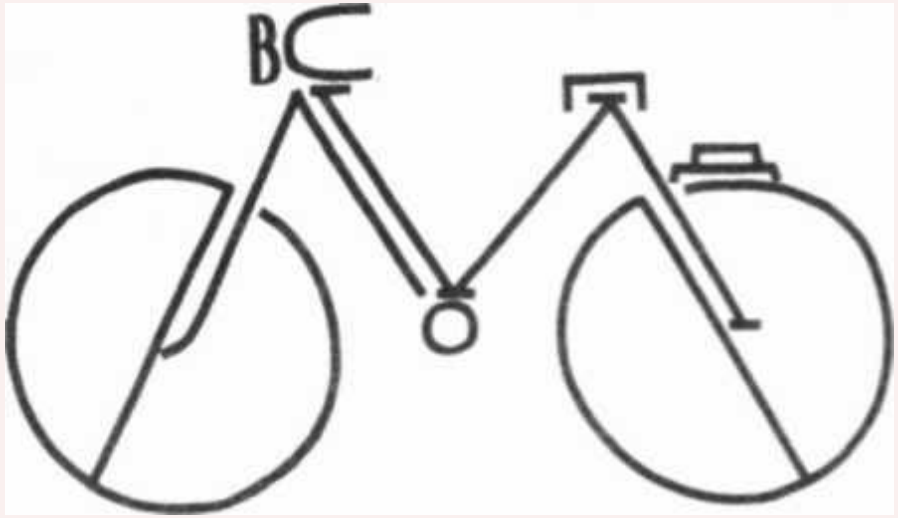

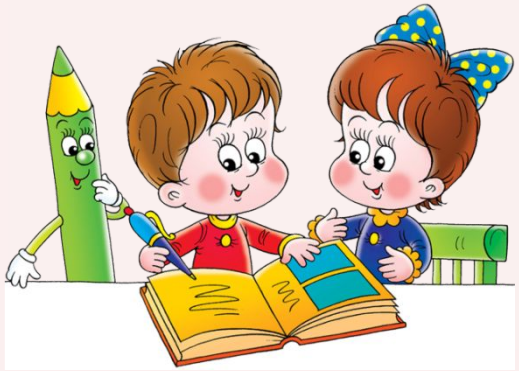

Отгадайте, какие слова спрятались на картинках.

Ответ: вол, лес, село, вес, лев, дело, сев, пол, дол, депо, диво, седло, лис, посев, пиво, весло, след, плов, поле, плед, вид,

http://panowa-ox.narod.ru/

Логически-поисковые задания

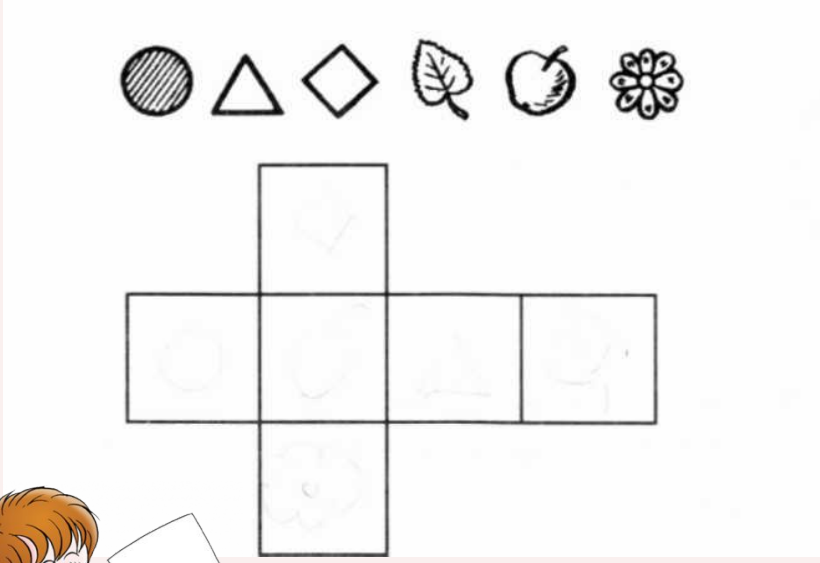

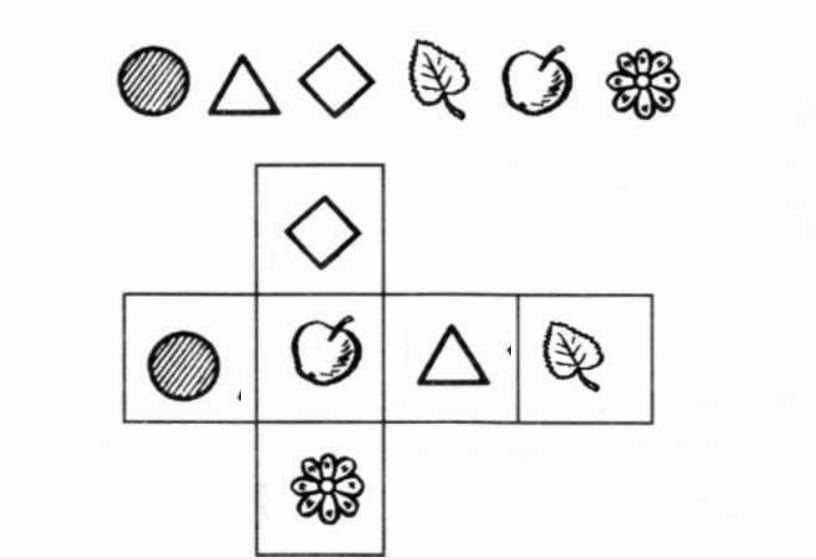

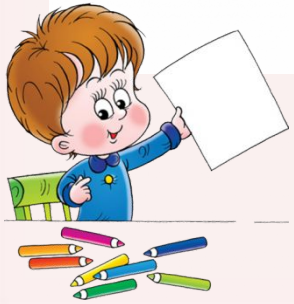

На развёртке куба расставьте фигуры так, чтобы на противоположные грани попали: круг и треугольник; квадрат и ромашка; яблоко и лист.

http://panowa-ox.narod.ru/

Логически-поисковые задания

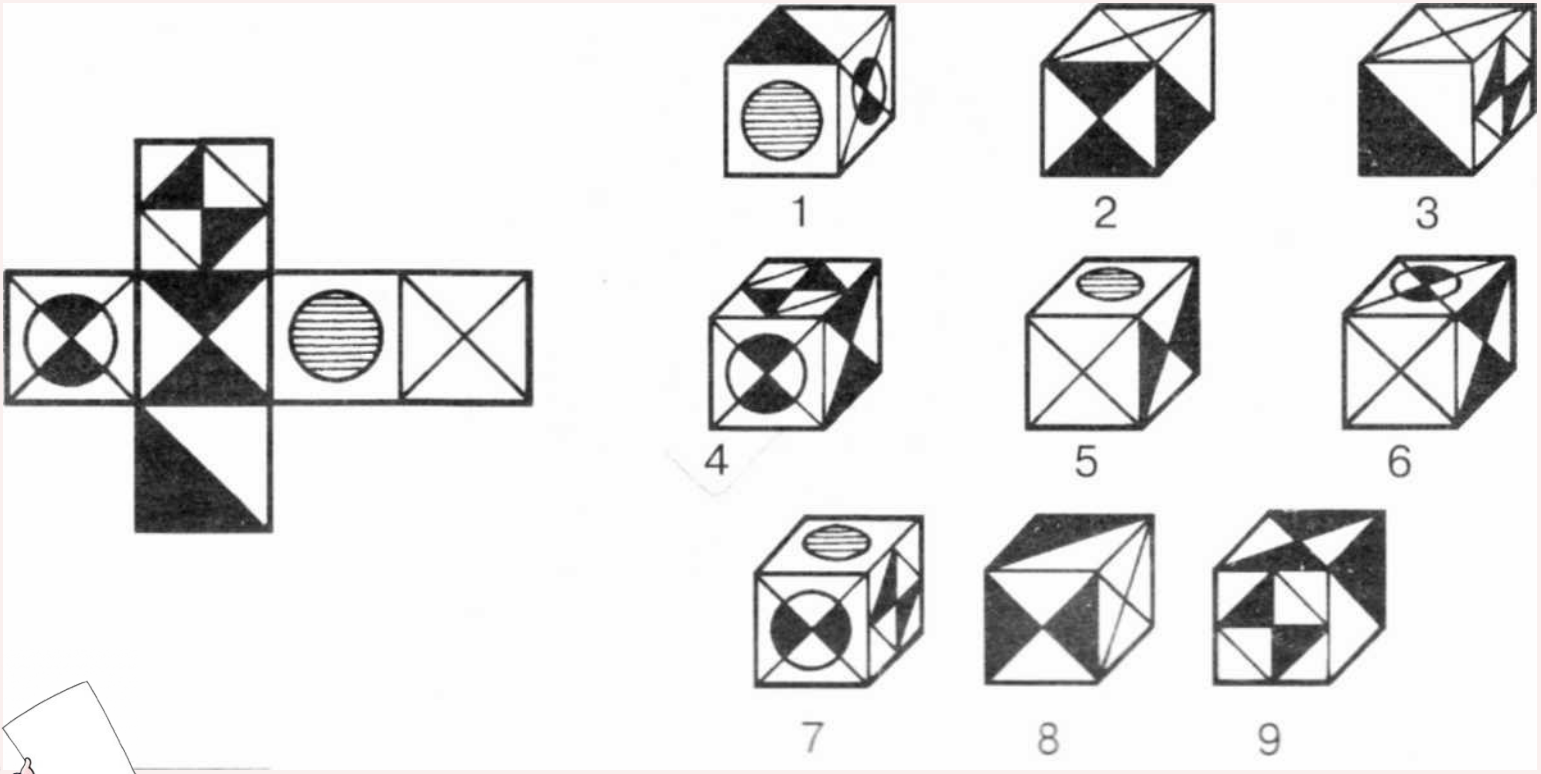

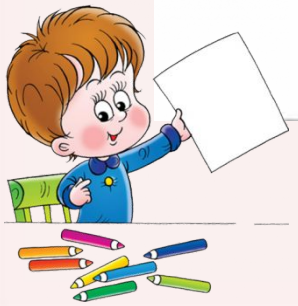

Найдите и запишите номер того кубика, который сделан из данной развёртки.

№ 4

http://panowa-ok.narod.ru/

Ребусы

Решите ребусы и узнайте, какие это стра

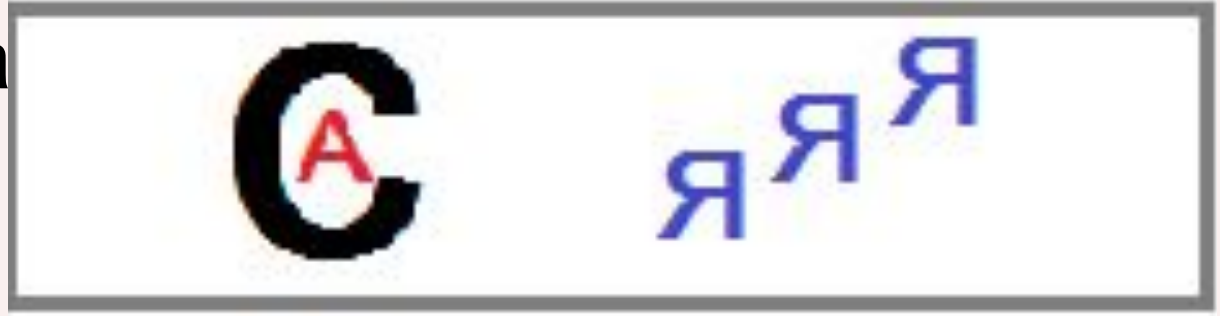

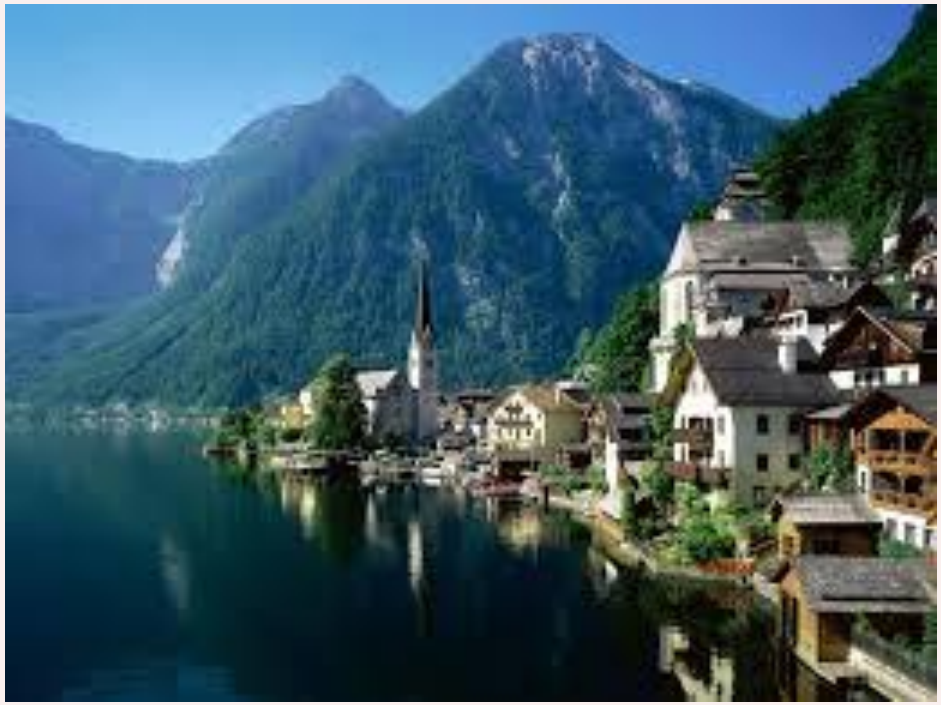

Австр ия

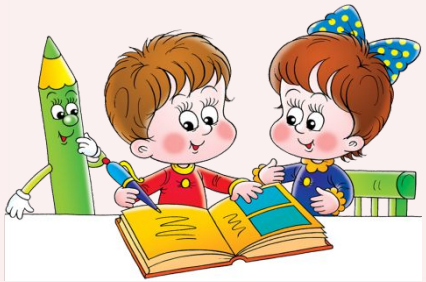

http://panowa-ox.narod.ru/

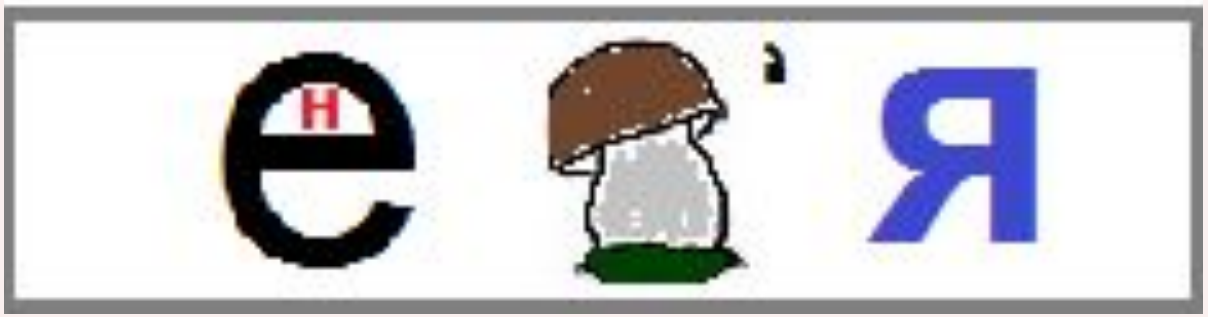

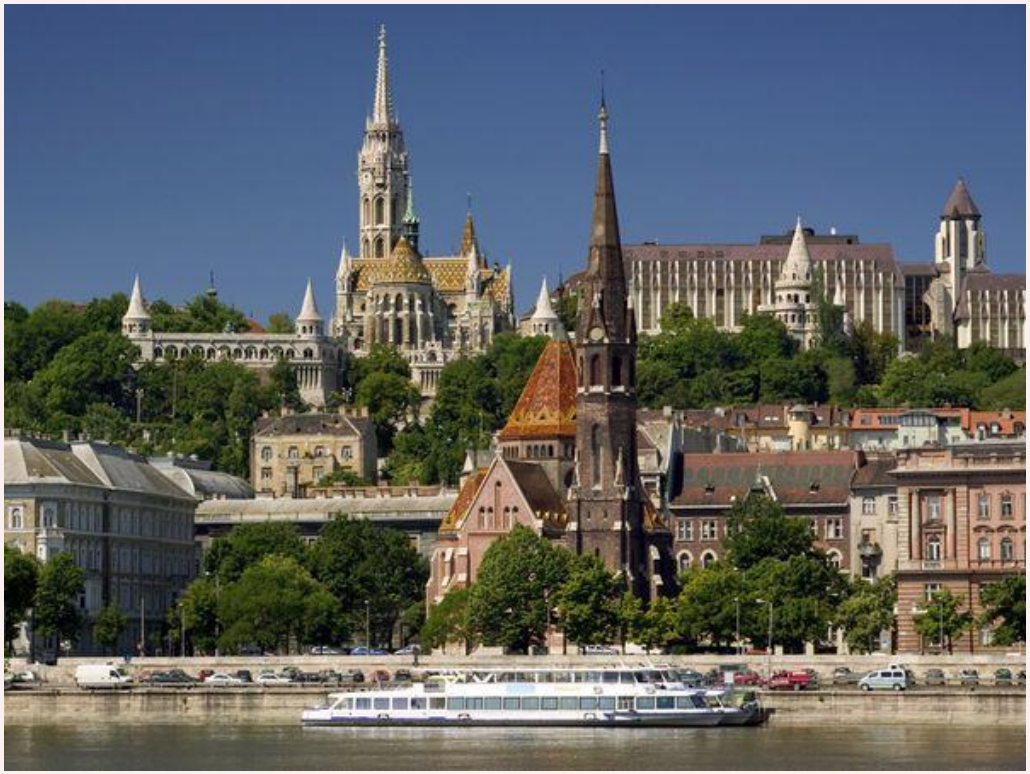

Венгрия

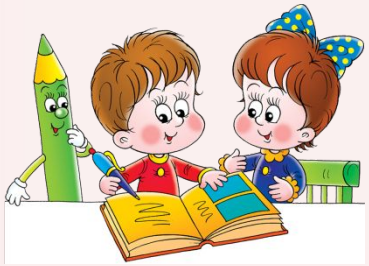

http://panowa-ox.narod.ru/

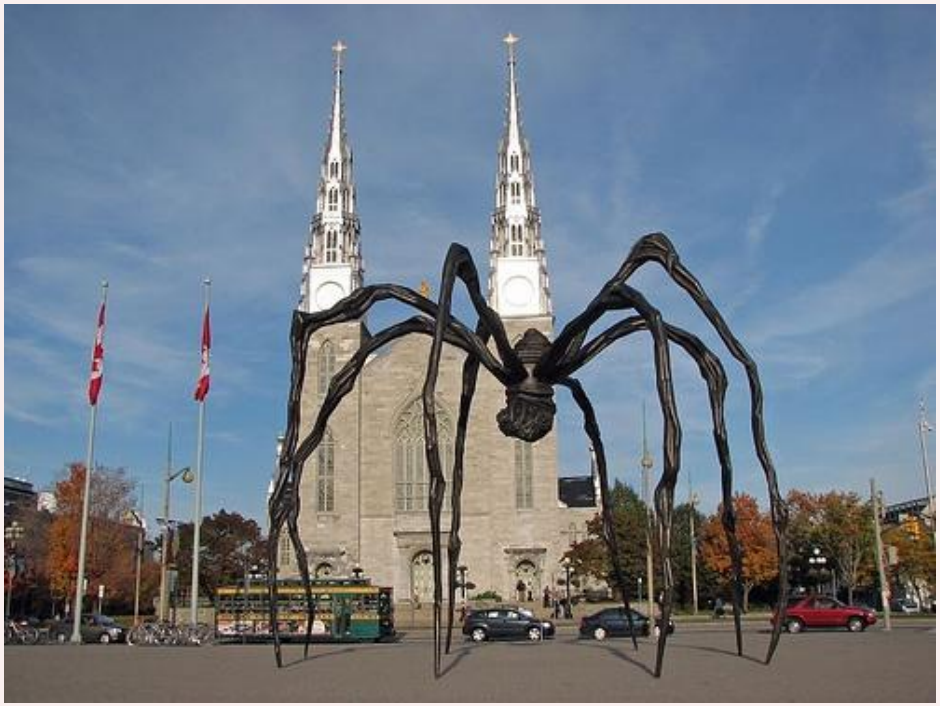

КА

ДА

Канад
а

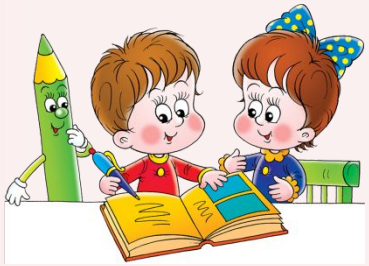

http://panowa-ox.narod.ru/

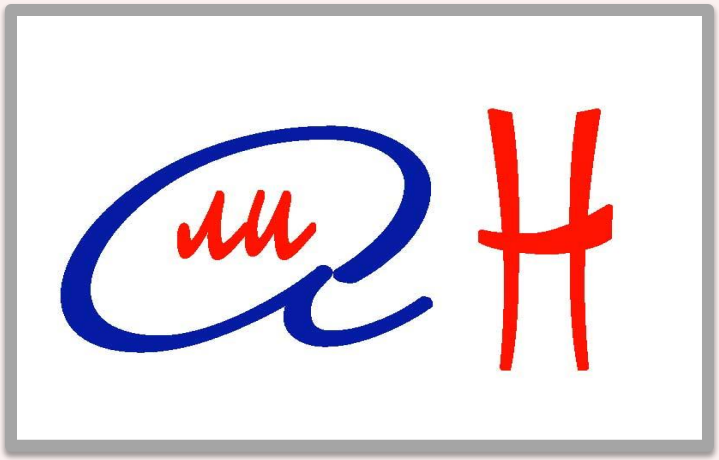

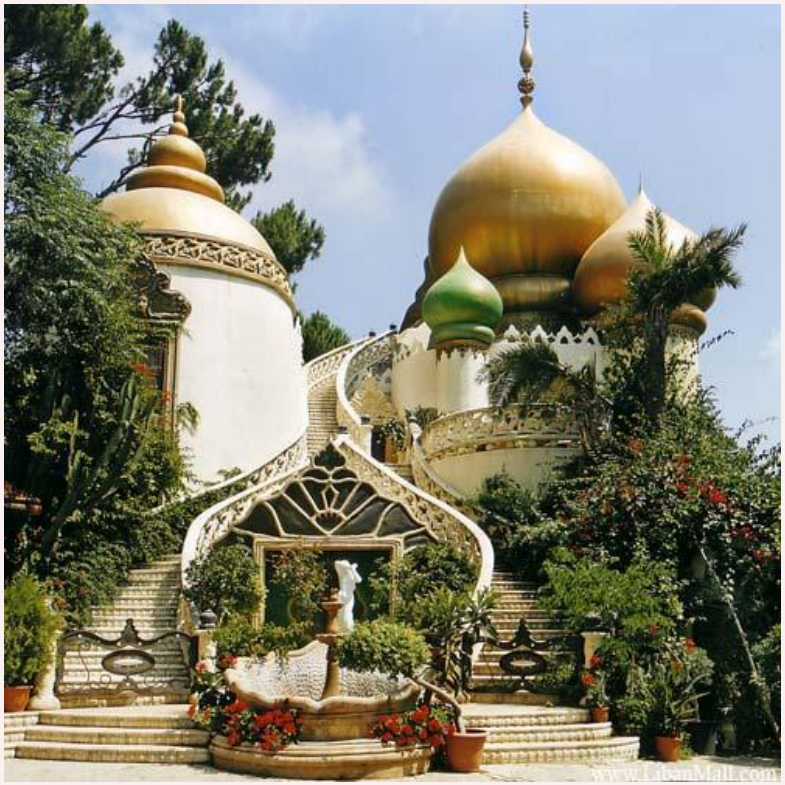

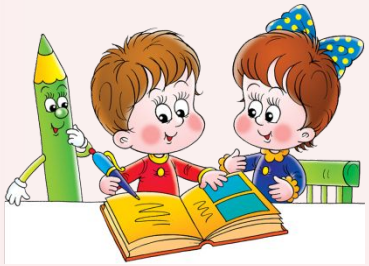

Лива
н

http://panowa-ox.narod.ru/

Б ,

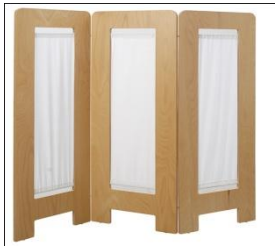

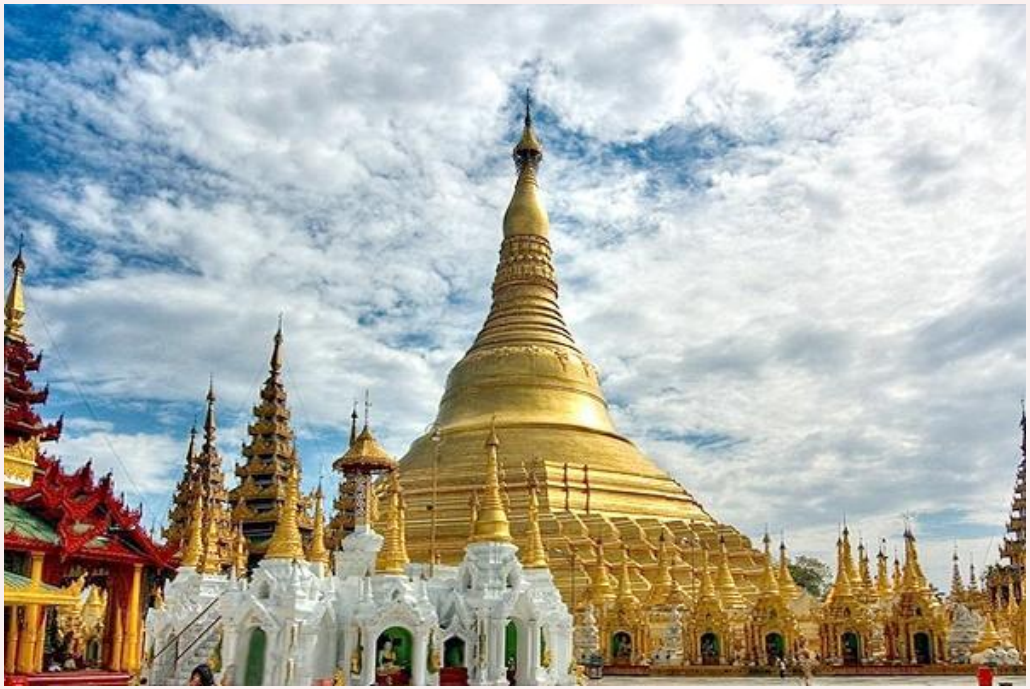

Бирма

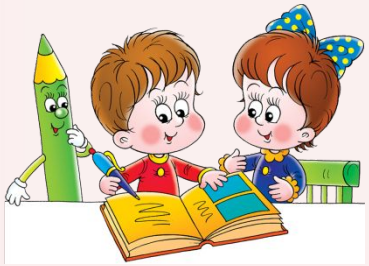

http://panowa-ox.narod.ru/

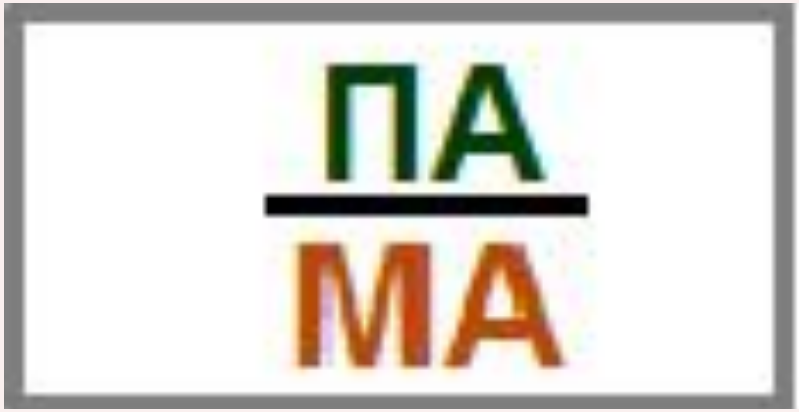

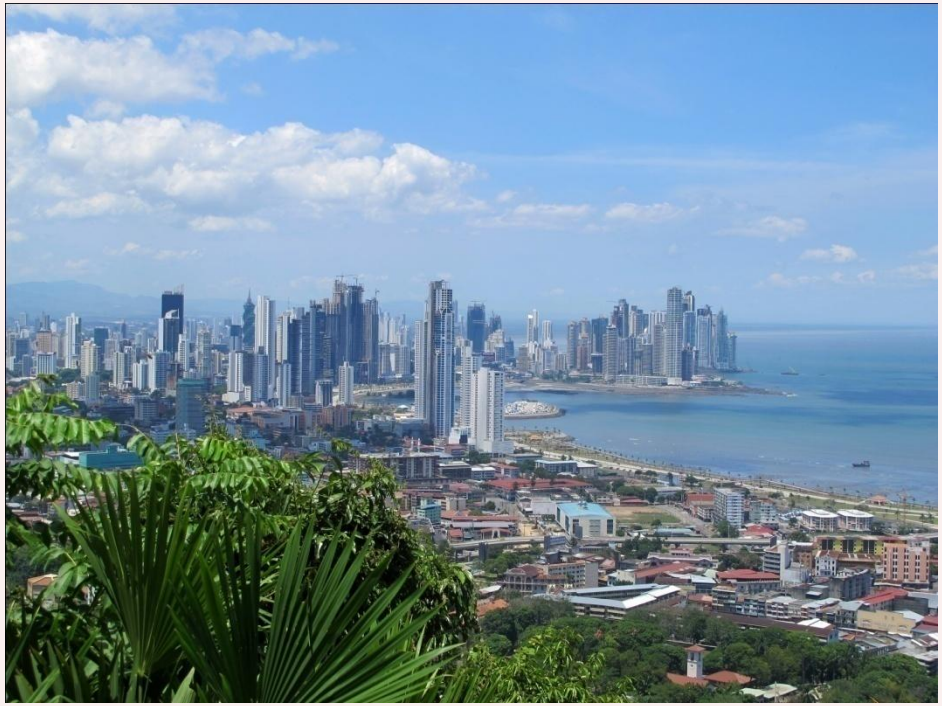

Панам
а

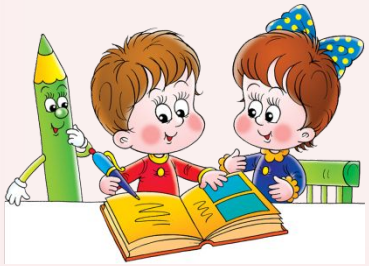

http://panowa-ox.narod.ru/

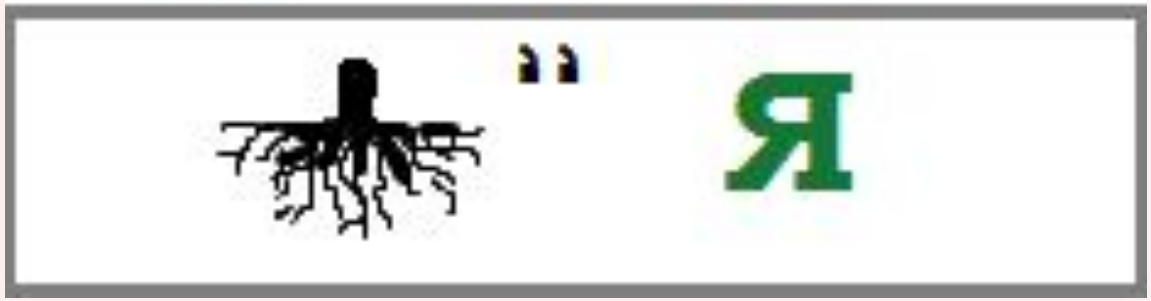

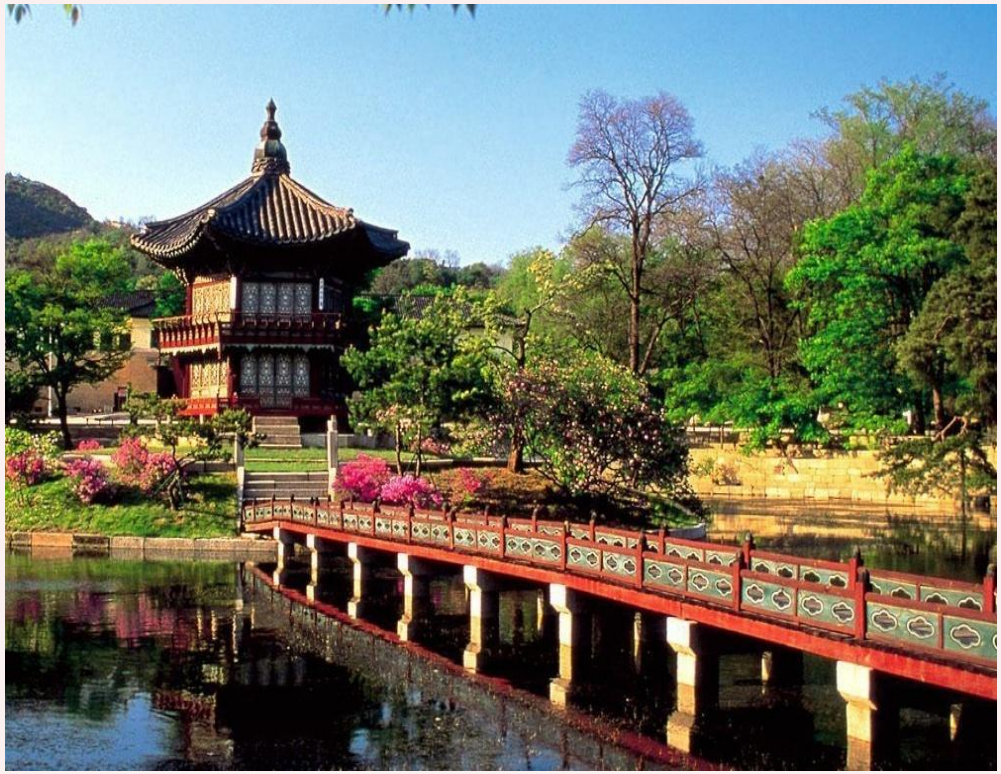

Корея

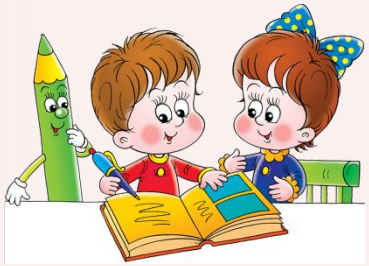

http://panowa-ox.narod.ru/

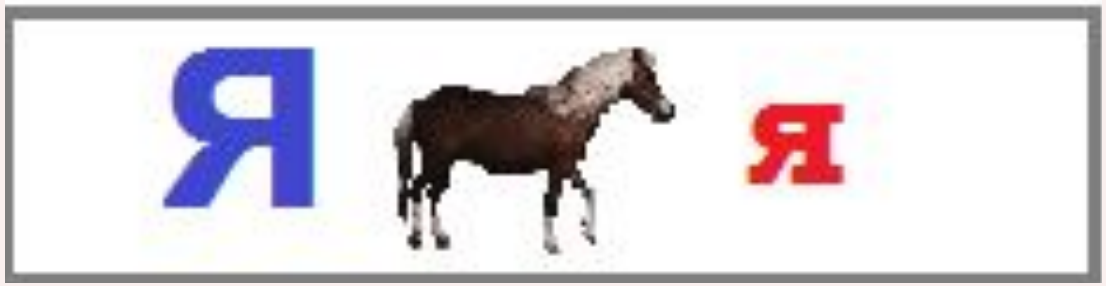

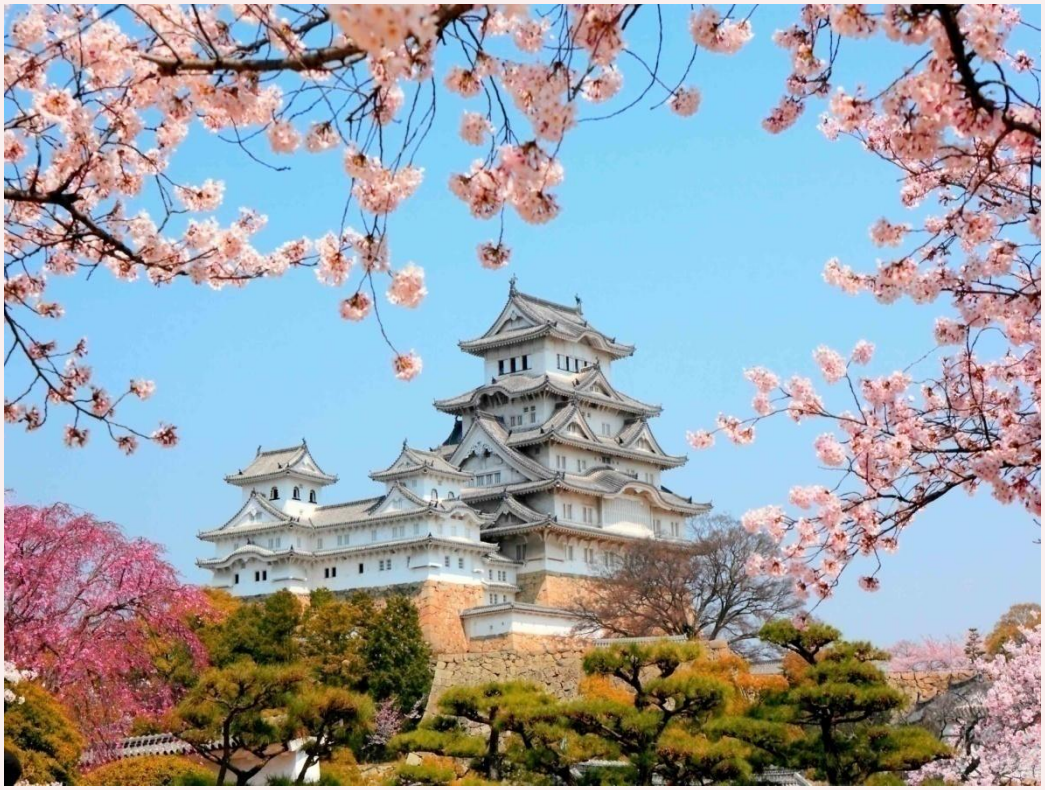

Японии

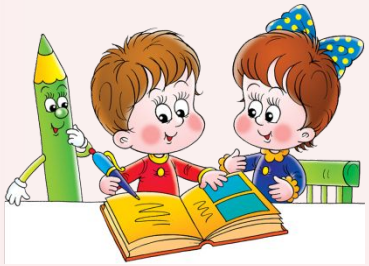

http://panowa-ox.narod.ru/

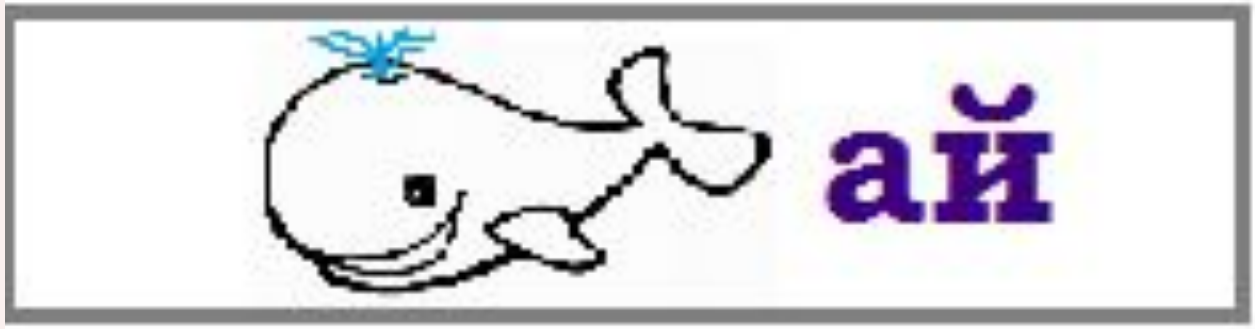

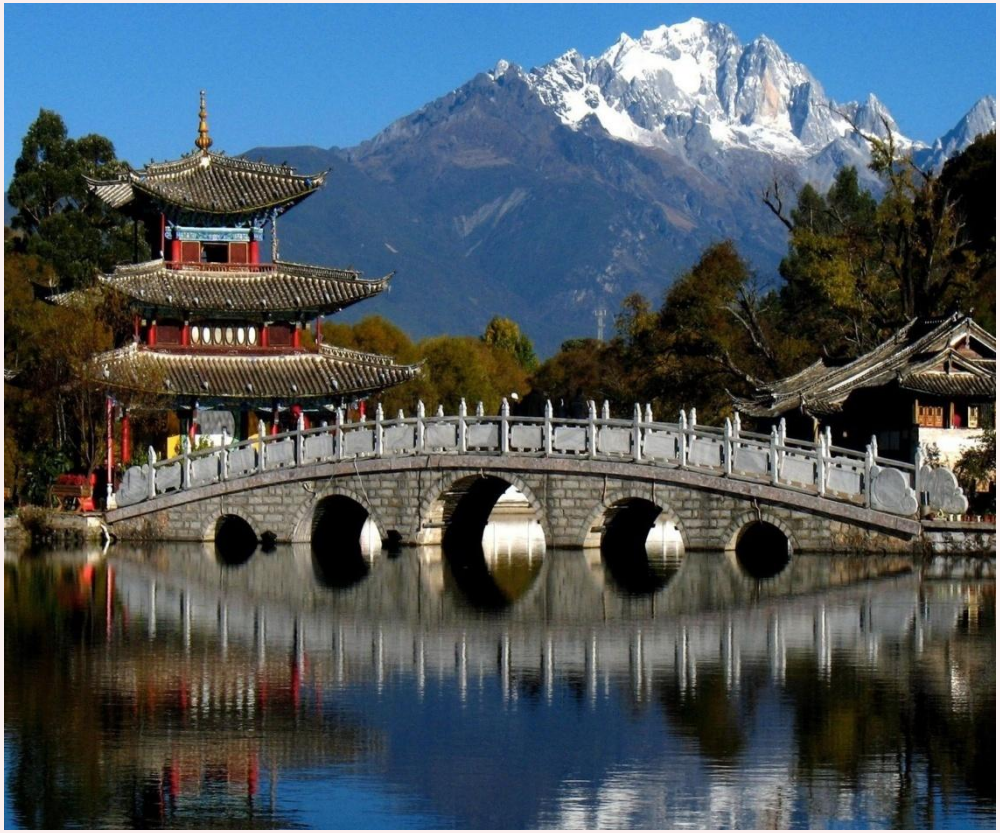

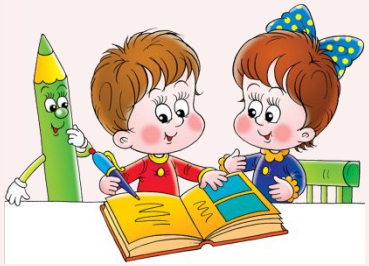

Кита
й

http://panowa-ox.narod.ru/

Задания со спичками

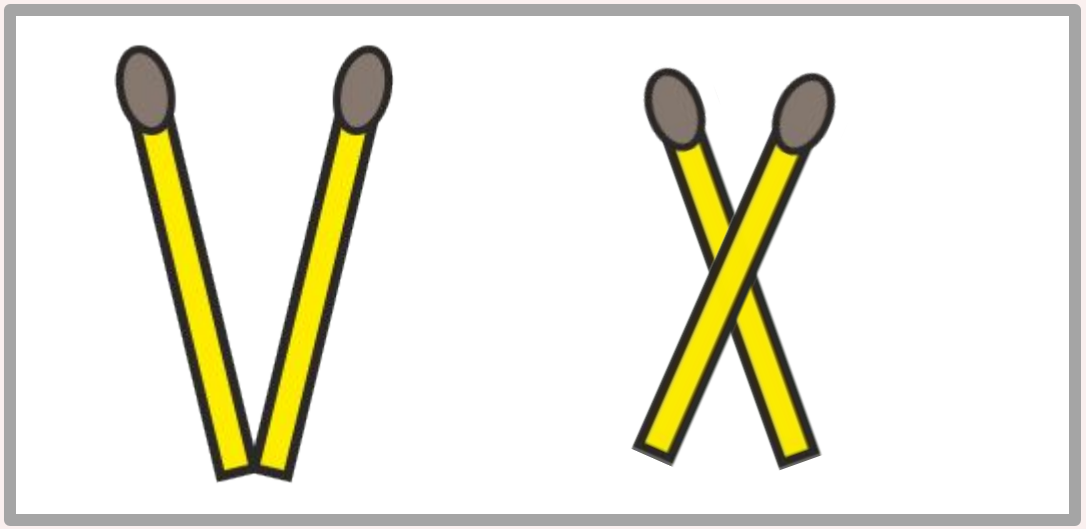

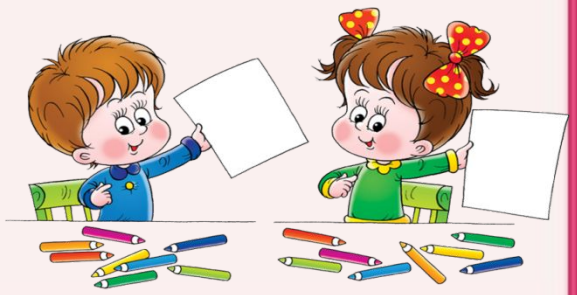

Переложите одну из спичек, изображающих число 5 так, чтобы получилось число в два раза больше исходного.

http://panowa-ox.narod.ru/

Задания со спичками

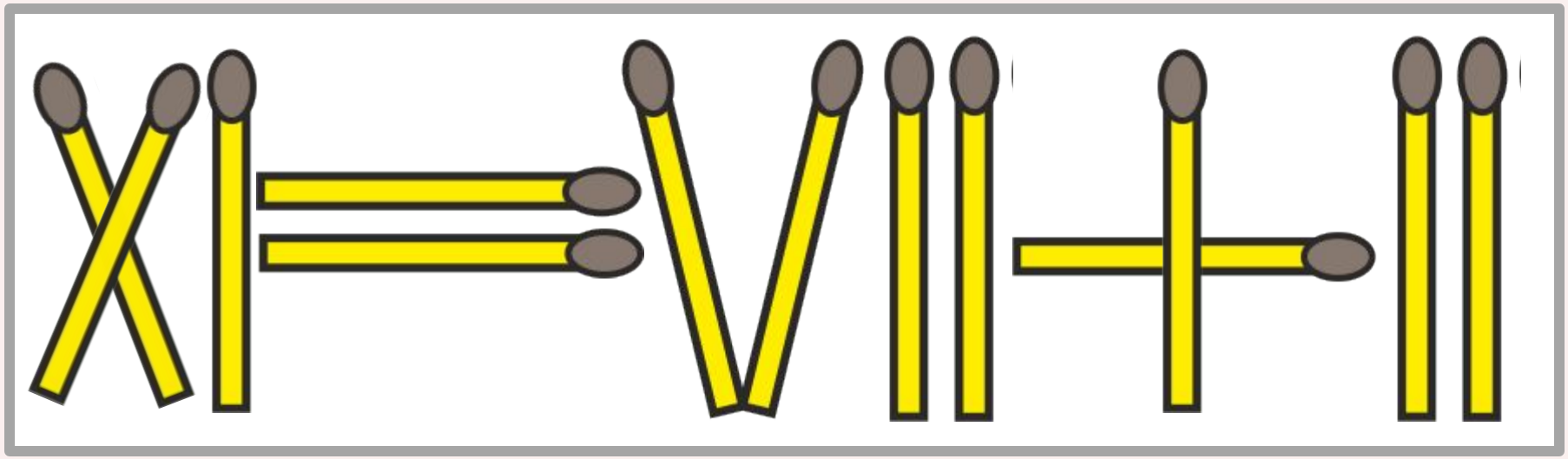

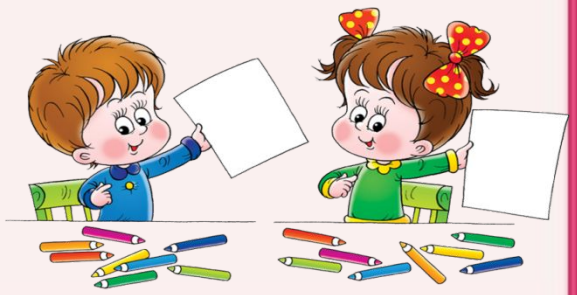

Переложите одну спичку в левой части каждого из числовых равенств так, чтобы получилось верное равенство.

http://panowa-ox.narod.ru/

Задания со спичками

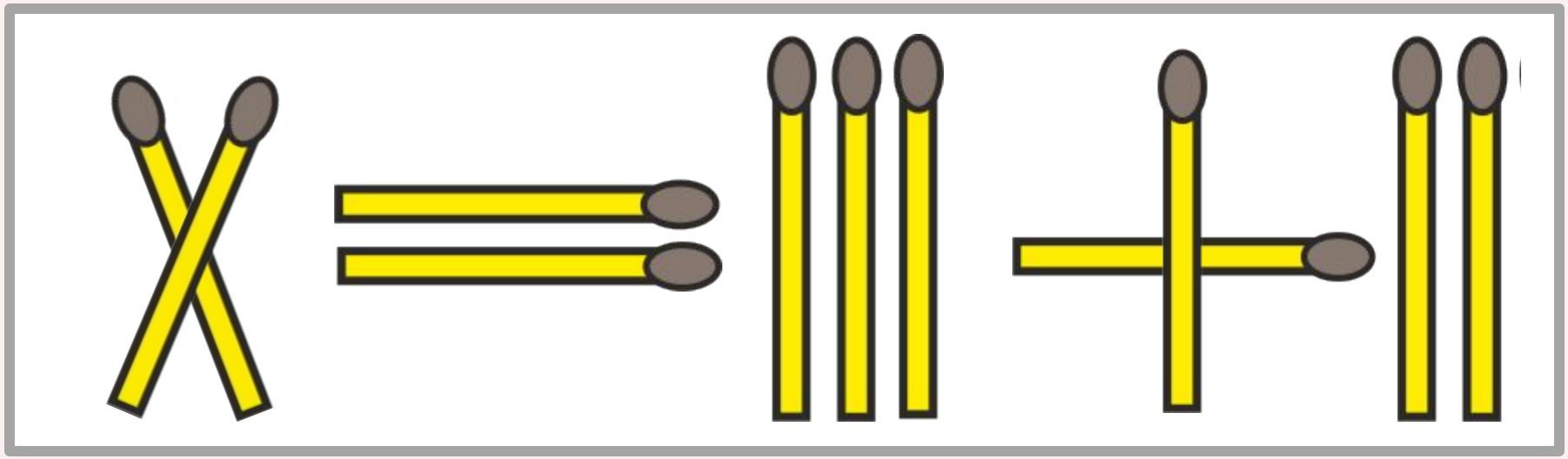

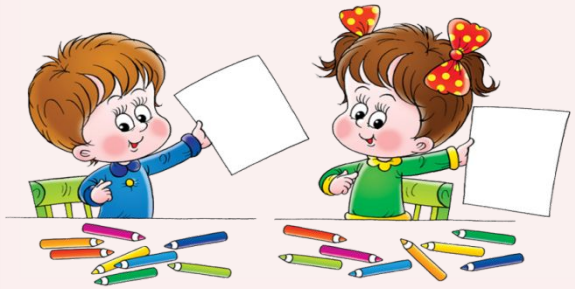

Переложите одну спичку в левой части каждого из числовых равенств так, чтобы получилось верное равенство.

http://panowa-ox.narod.ru/

Задания со спичками

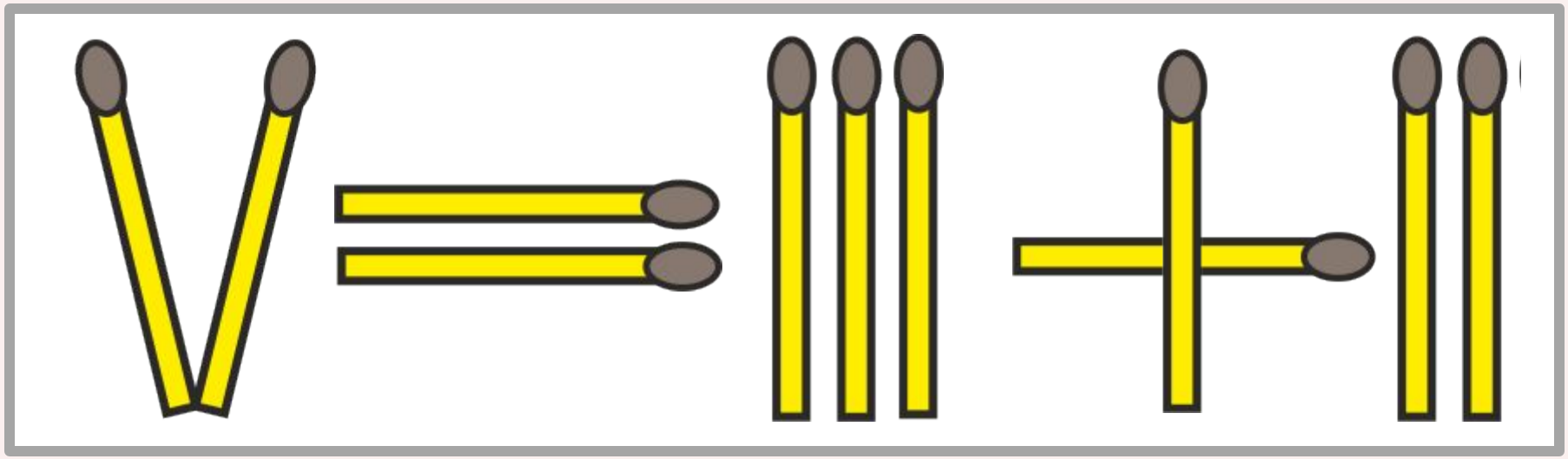

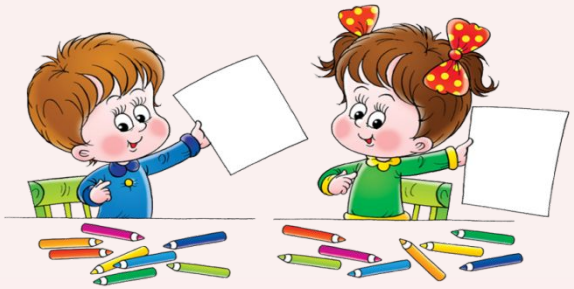

Переложите одну спичку в левой части каждого из числовых равенств так, чтобы получилось верное равенство.

http://panowa-ox.narod.ru/

Задания со спичками

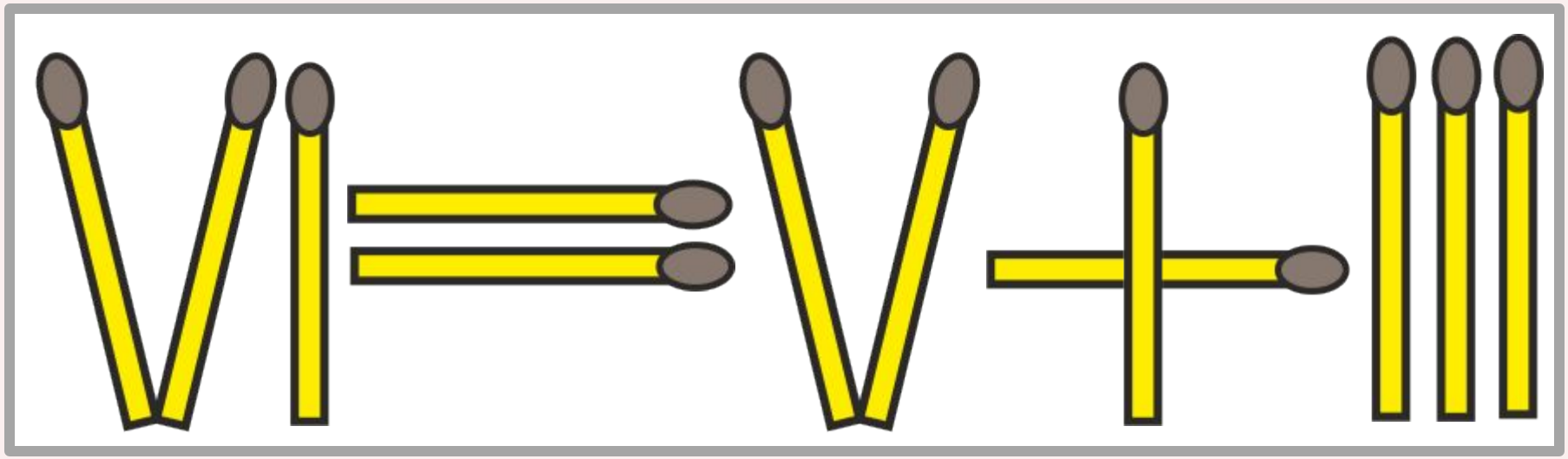

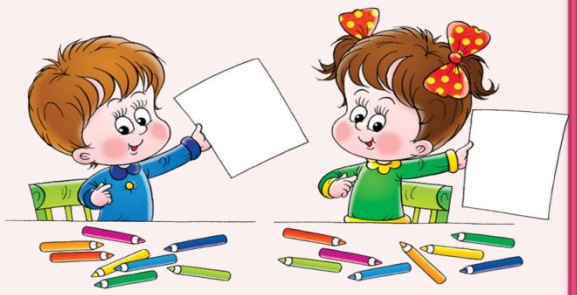

Переложите одну спичку в правой части каждого из числовых равенств так, чтобы получилось верное равенство.

http://panowa-ox.narod.ru/

Задания со спичками

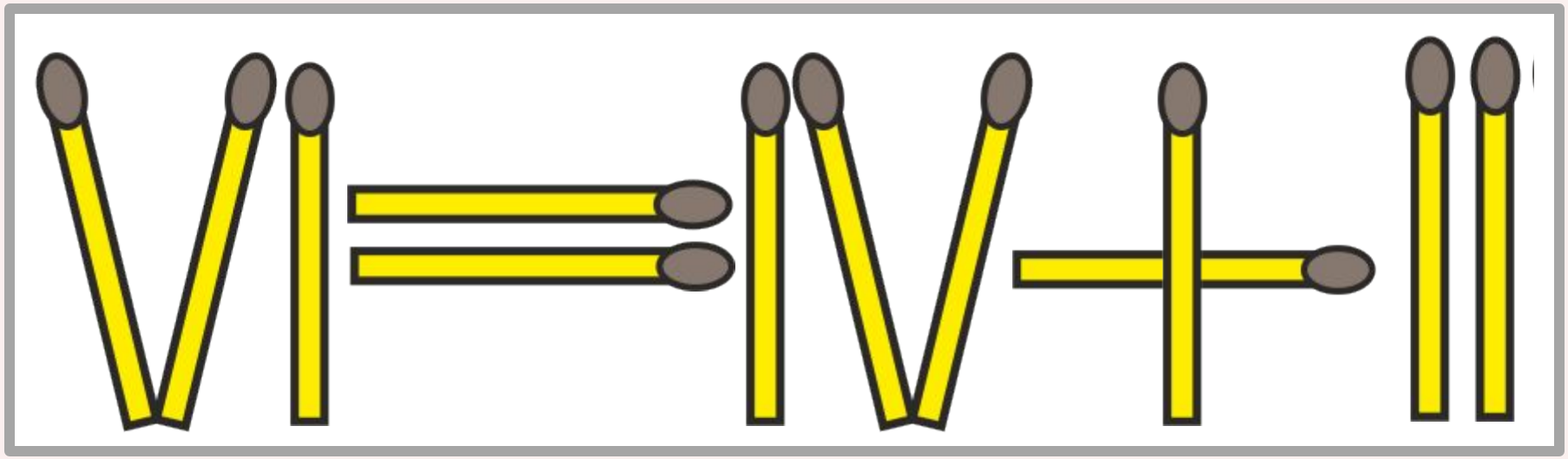

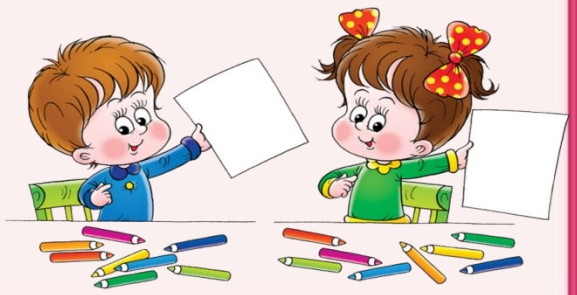

Переложите одну спичку в правой части каждого из числовых равенств так, чтобы получилось верное равенство.

http://panowa-ox.narod.ru/

Задания со спичками

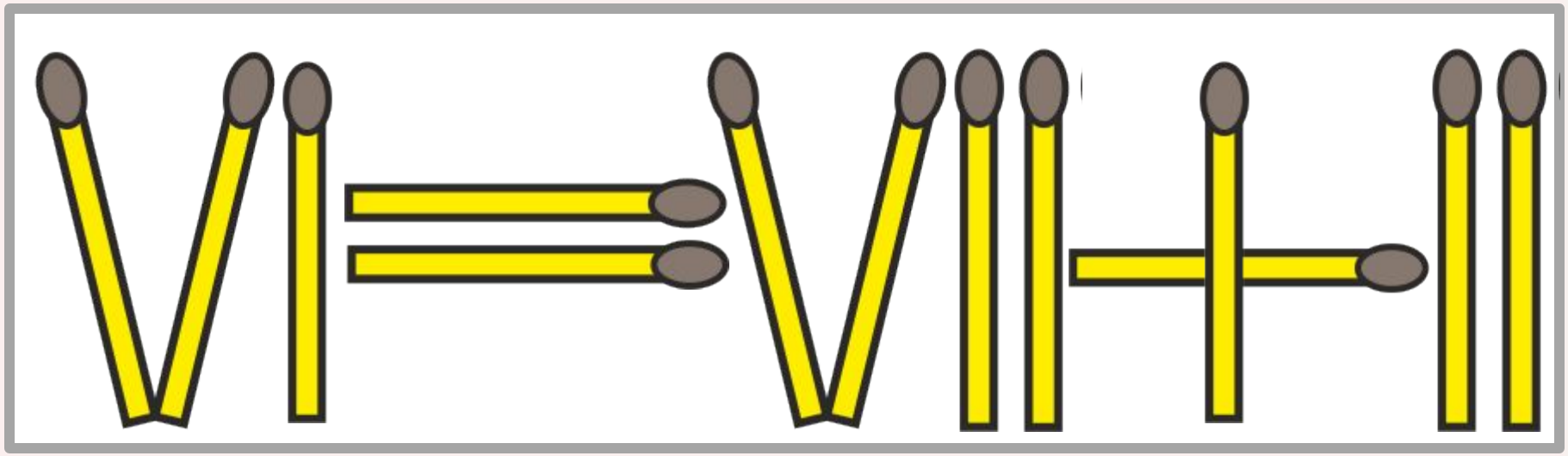

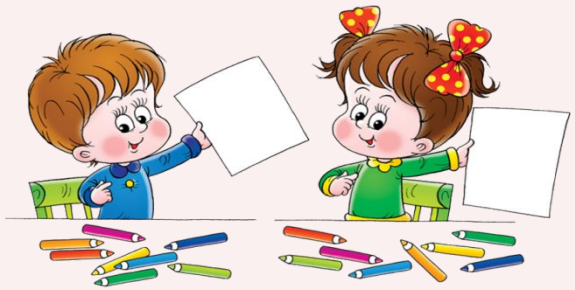

Переложите одну спичку в правой части каждого из числовых равенств так, чтобы получилось верное равенство.

http://panowa-ox.narod.ru/

Задания со спичками

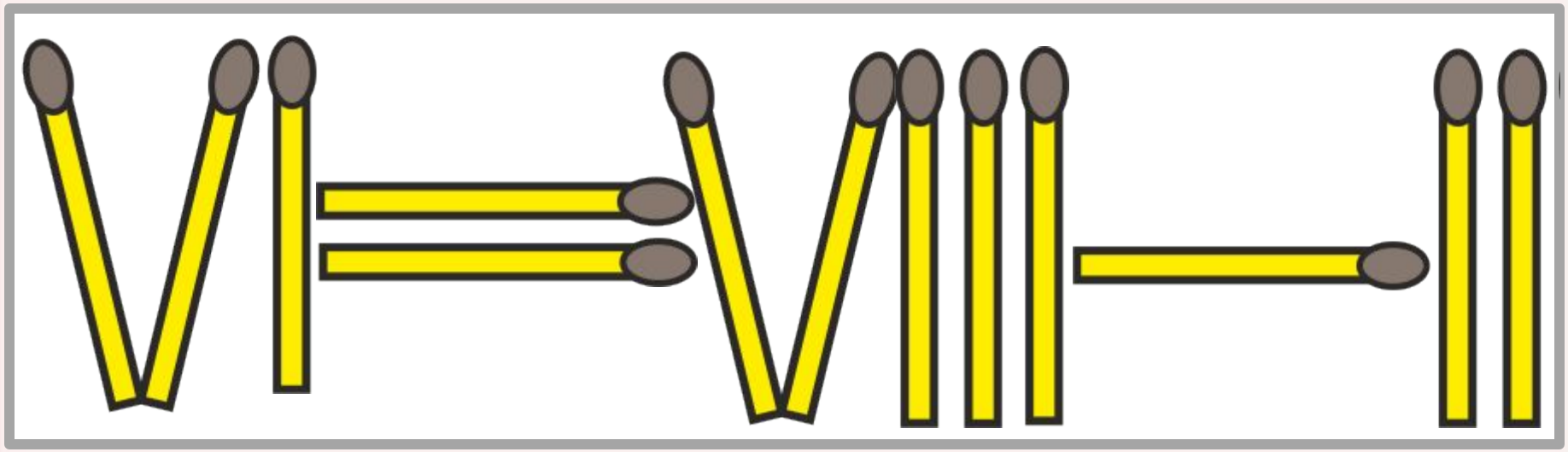

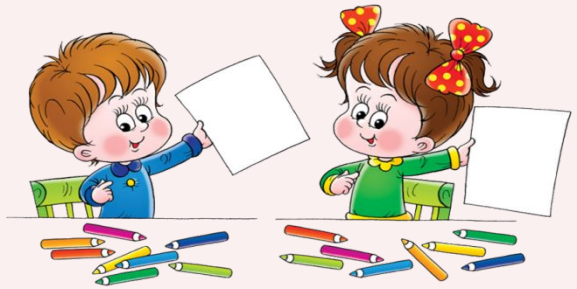

Переложите одну спичку в правой части каждого из числовых равенств так, чтобы получилось верное равенство.

http://panowa-ox.narod.ru/

УМНИЧКИ!!!

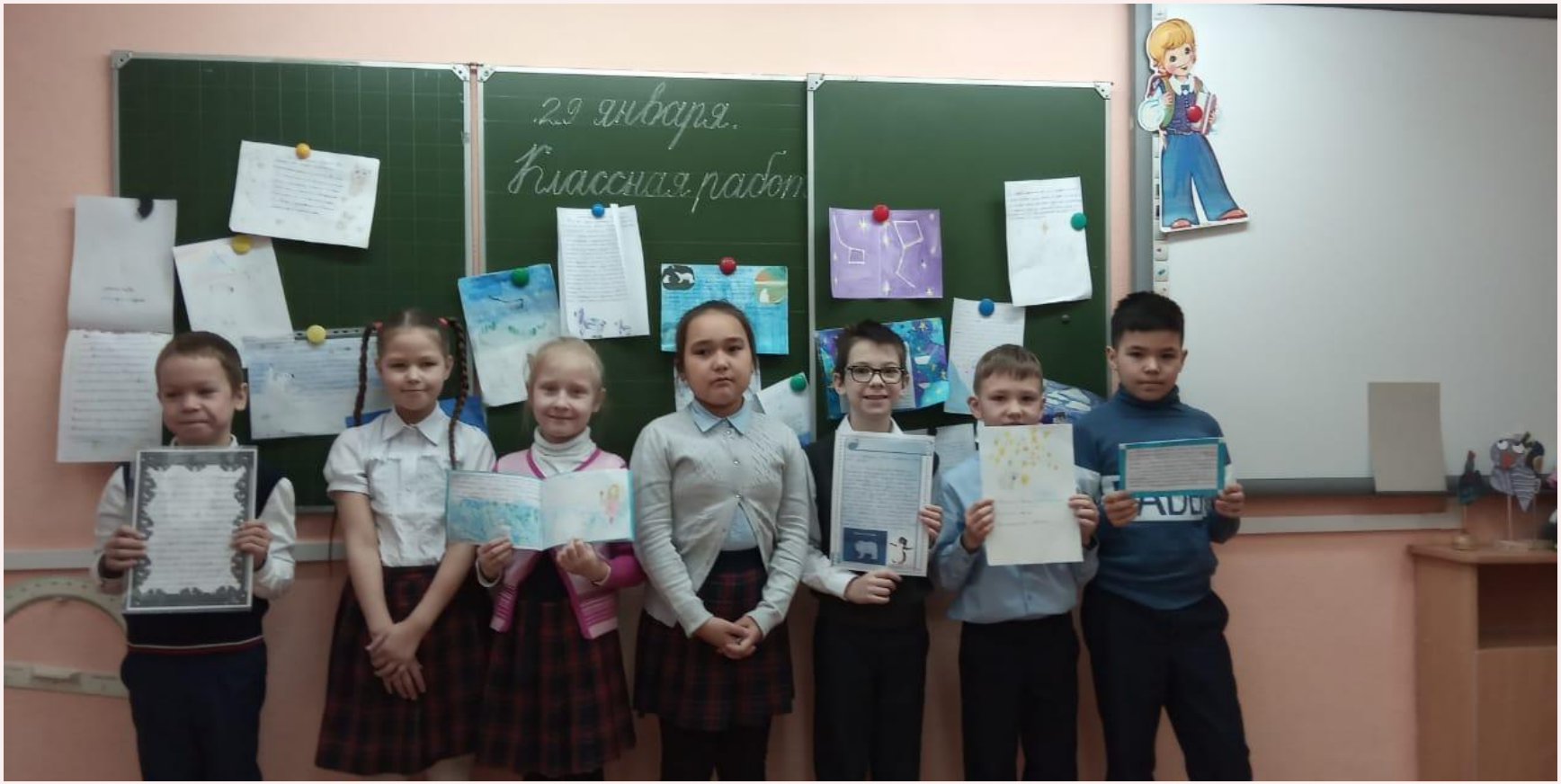

http://panowa-ox.narod.ru/

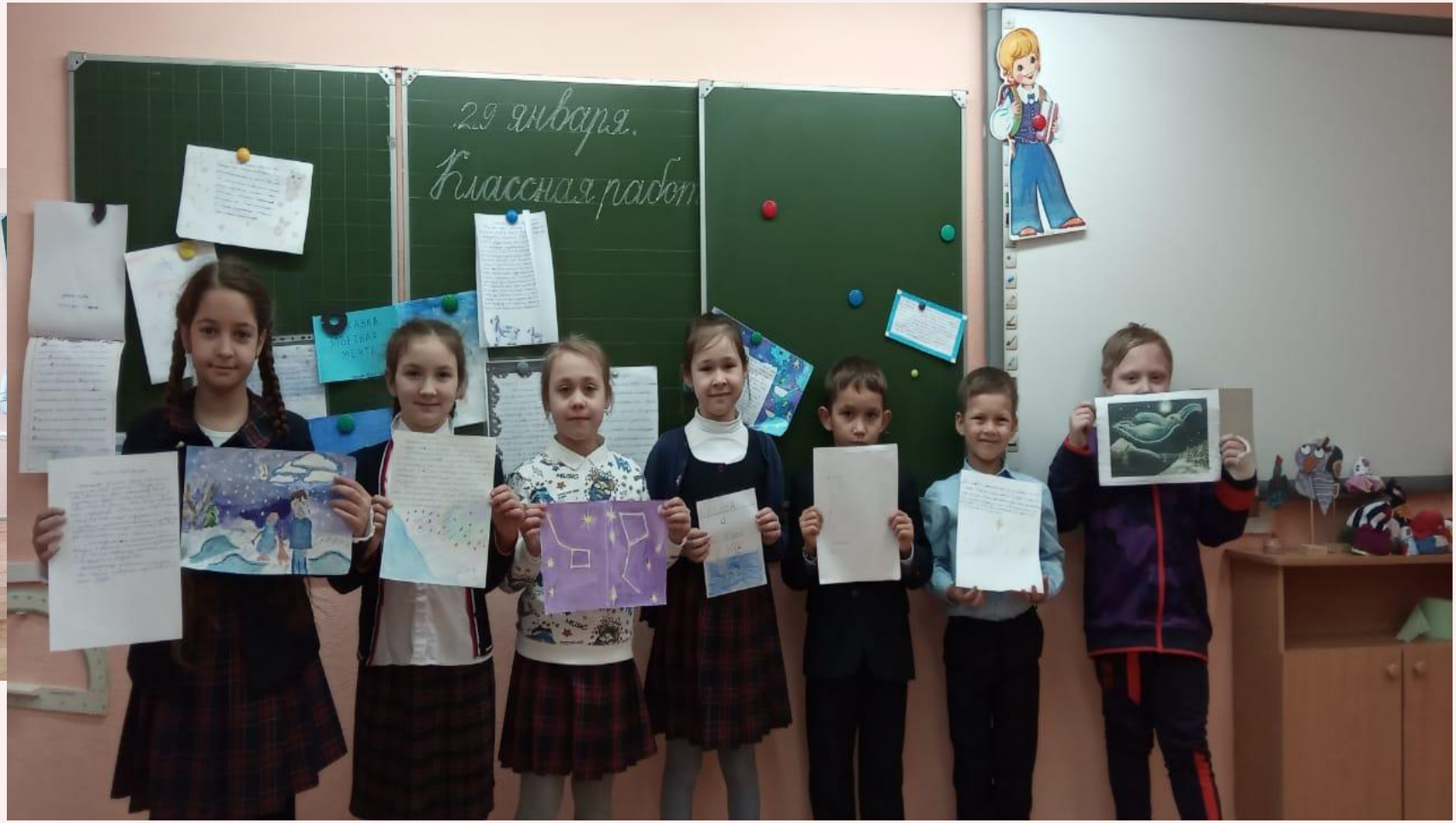

http://panowa-ox.narod.ru/

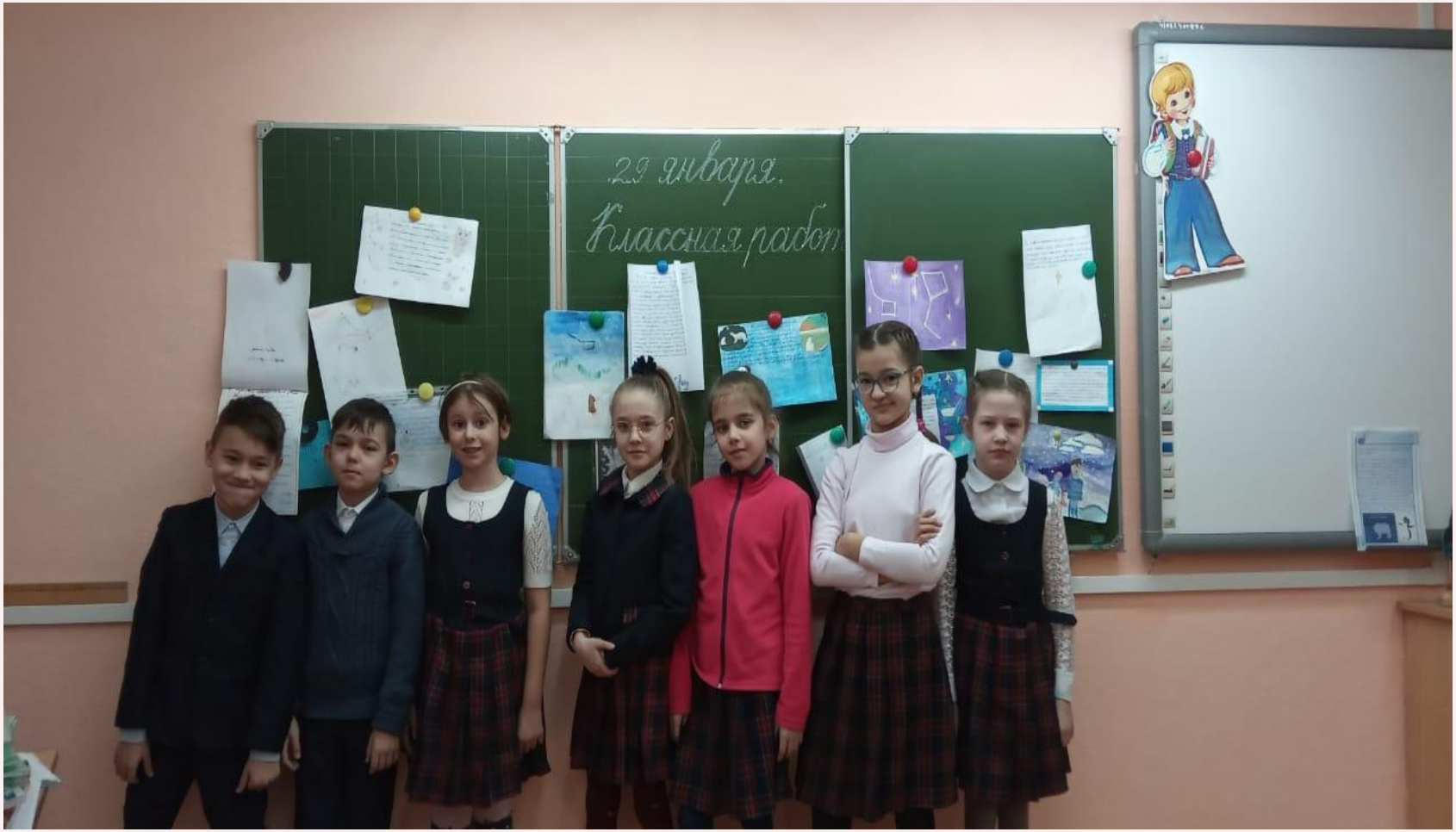

http://panowa-ox.narod.ru/

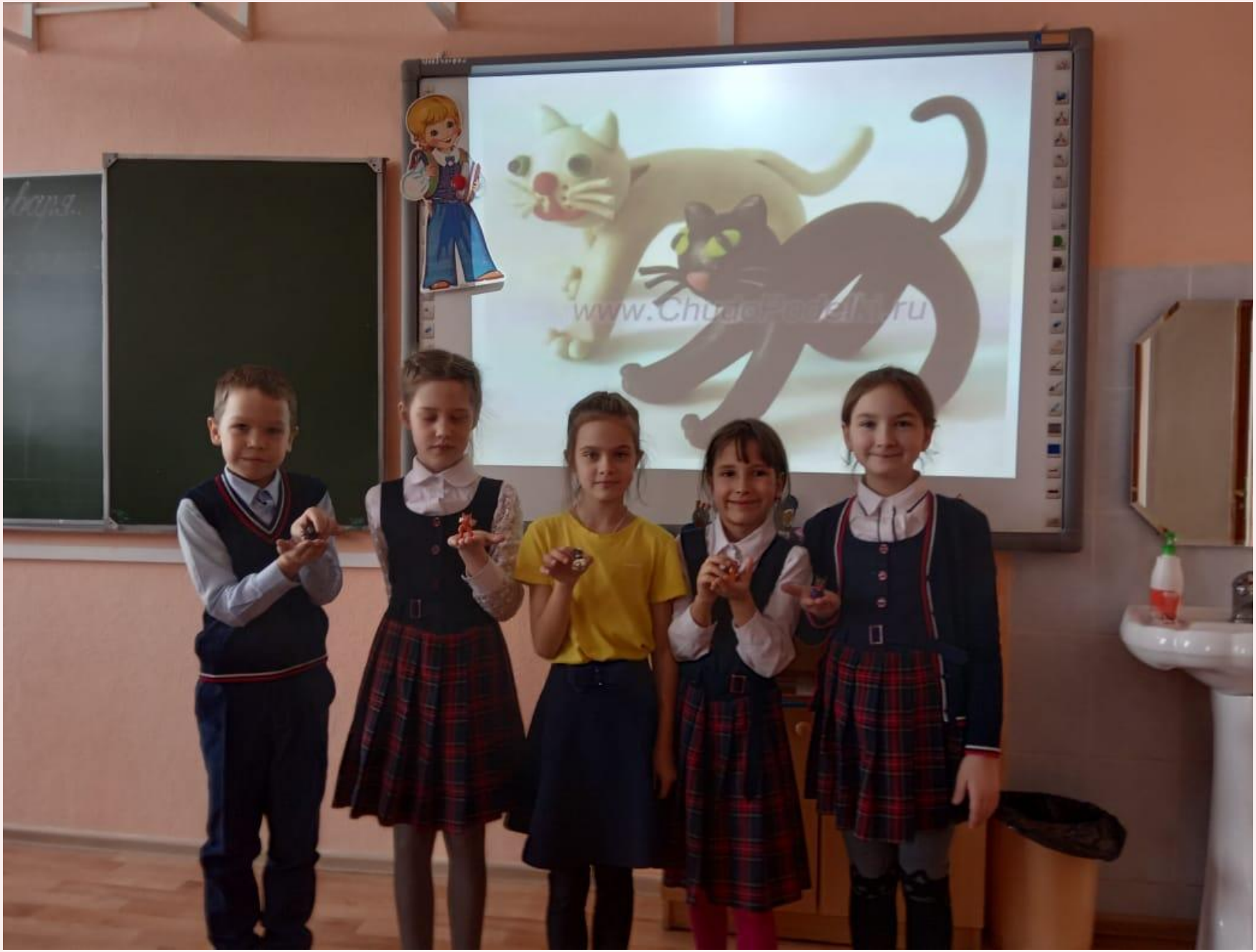

http://panowa-ox.narod.ru/