Безопасное колесо

Знатоки правил дорожного движения

Тренинг 3

Вопрос № 1

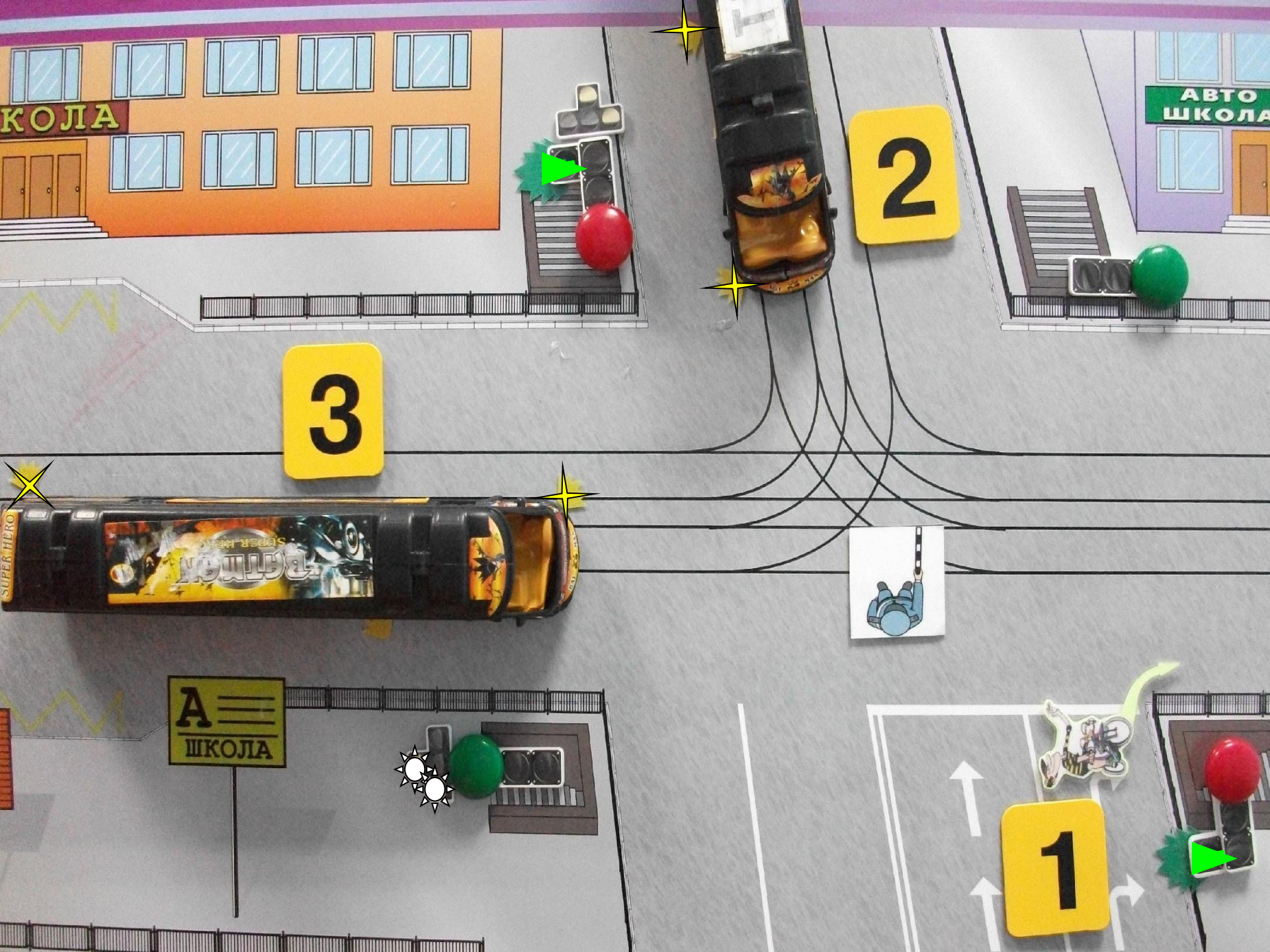

- Определите, кому движение разрешено.

КОЛА
АВТО
ШКОЛА
2
3
SUPER HERO
A
ШКОЛА
1

Вопрос № 2

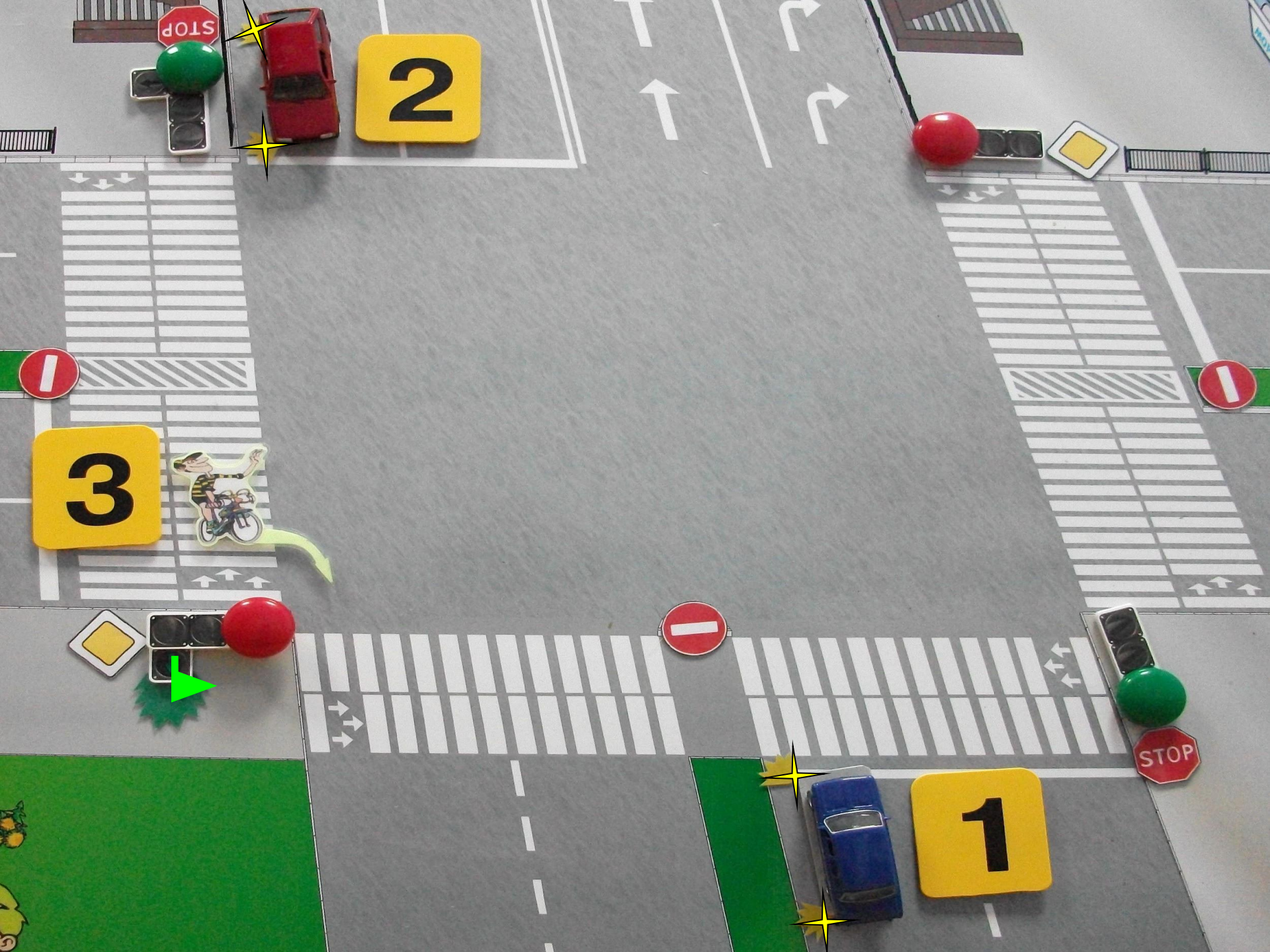

- Определите, кто проедет первым.

STOP
2
3
STOP
1

Вопрос № 3

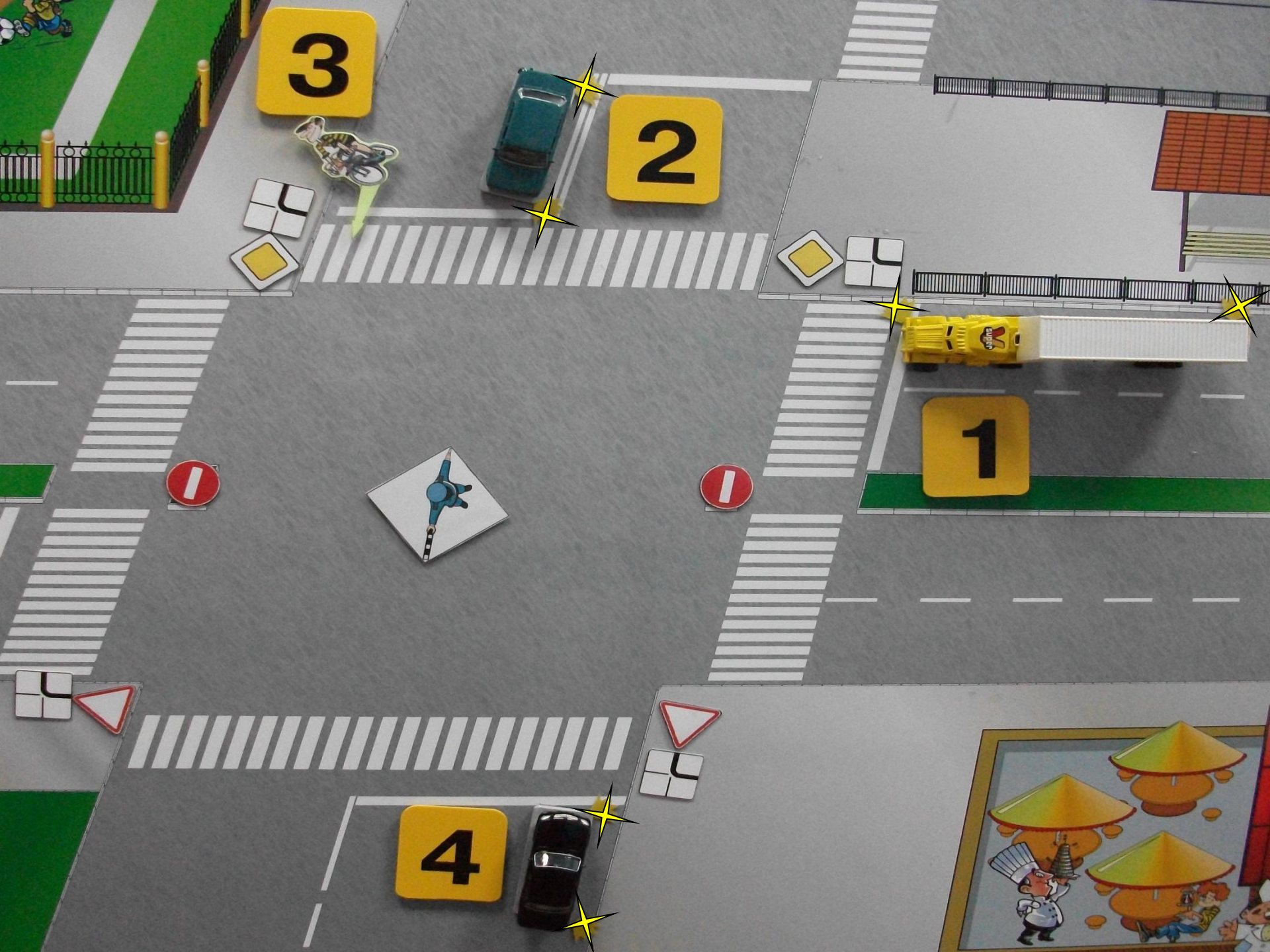

- Определите, кому движение запрещено.

3
2
1
4

Вопрос № 4

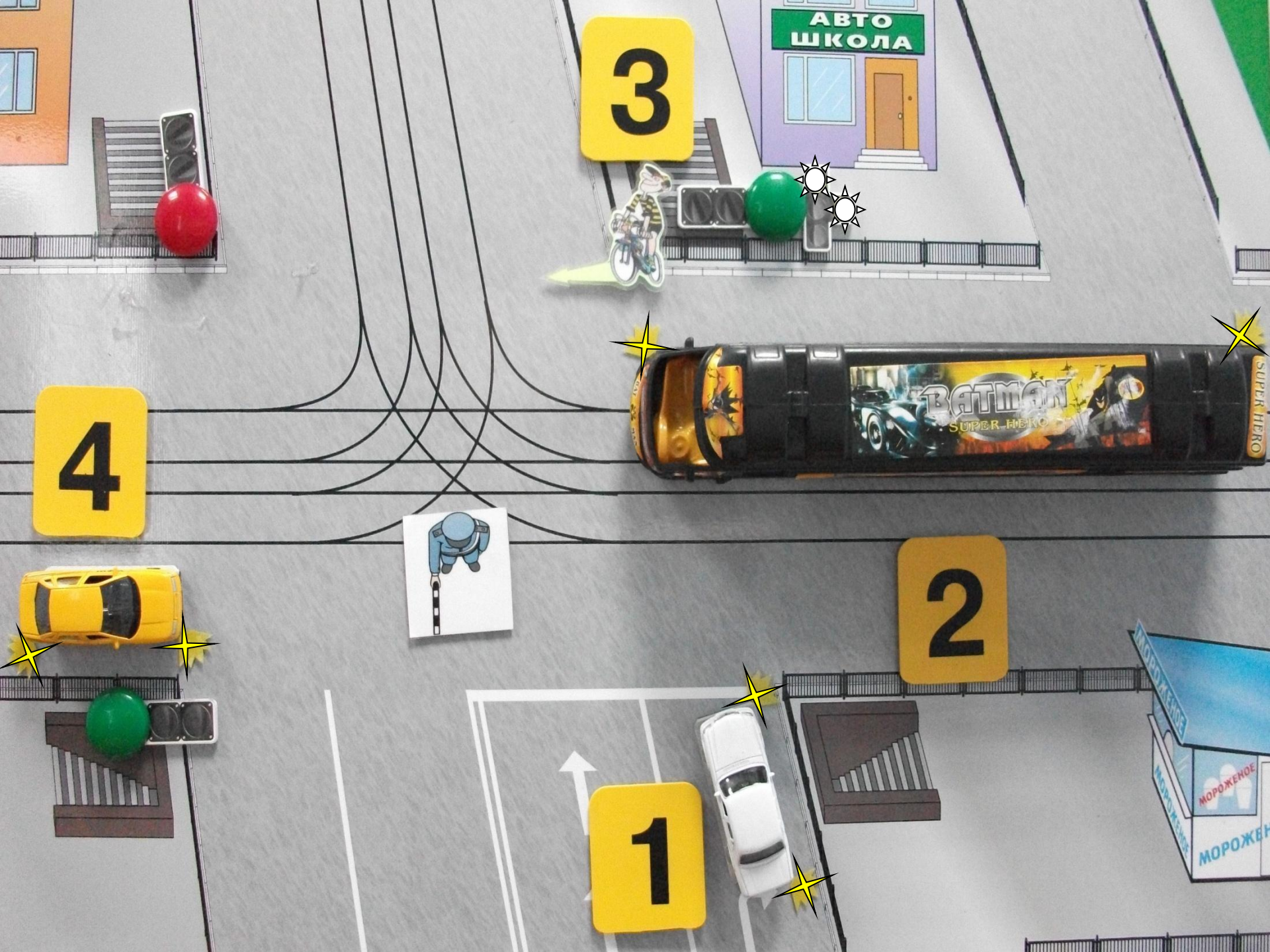

- Определите, кому движение разрешено.

АВТО
ШКОЛА
3
4
2
1
BATMAN
SUPER HERO
SUPER HERO
МОРОЖЕНОЕ
МОРОЖЕНОЕ
МОРОЖЕНОЕ
МОРОЖЕНОЕ

Вопрос № 5

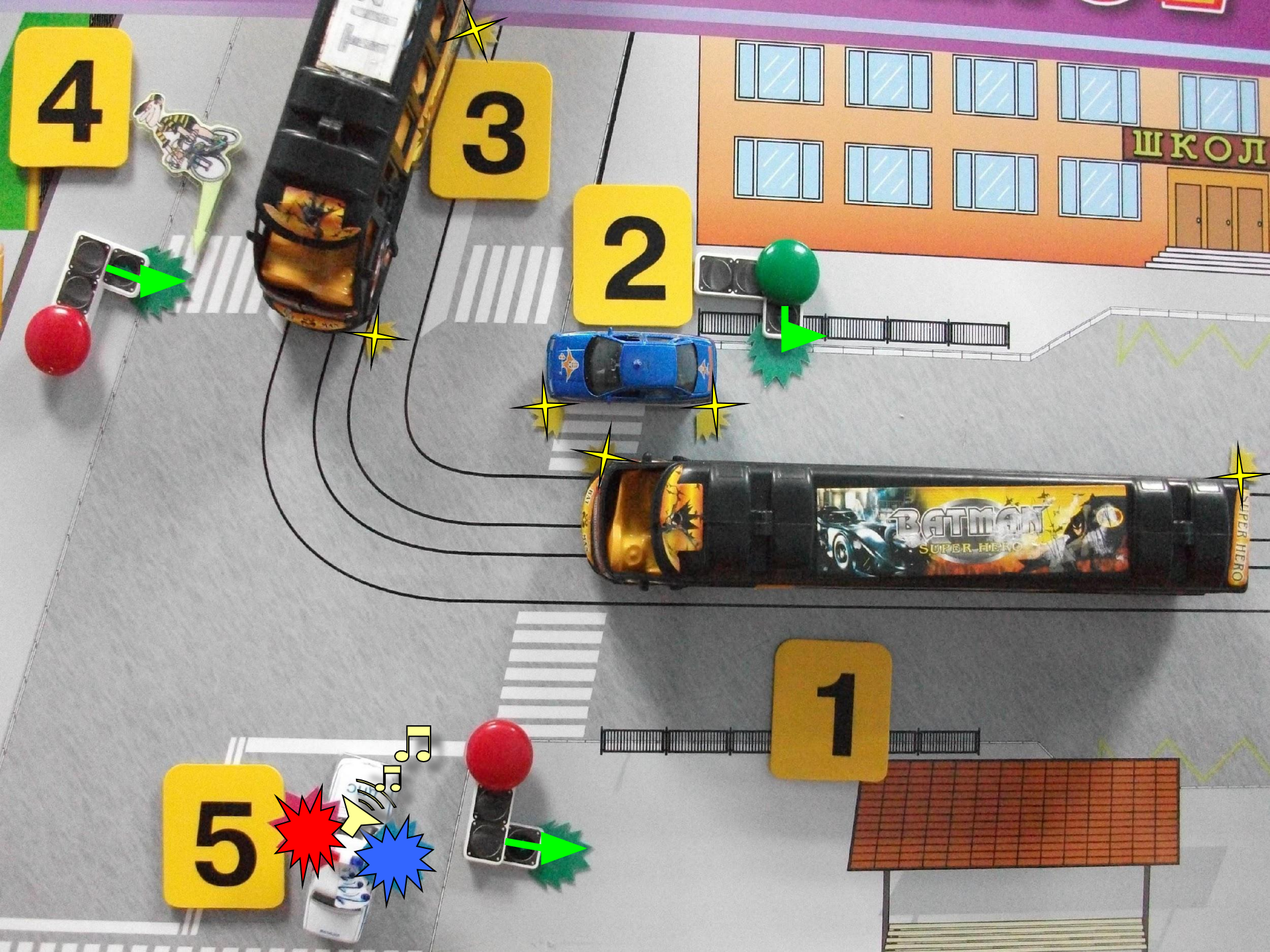

- В какой последовательности должны проехать перекресток транспортные средства?

4
3
2
1
5
ШКОЛ
BATMAN
SUPER HERO

Вопрос № 6

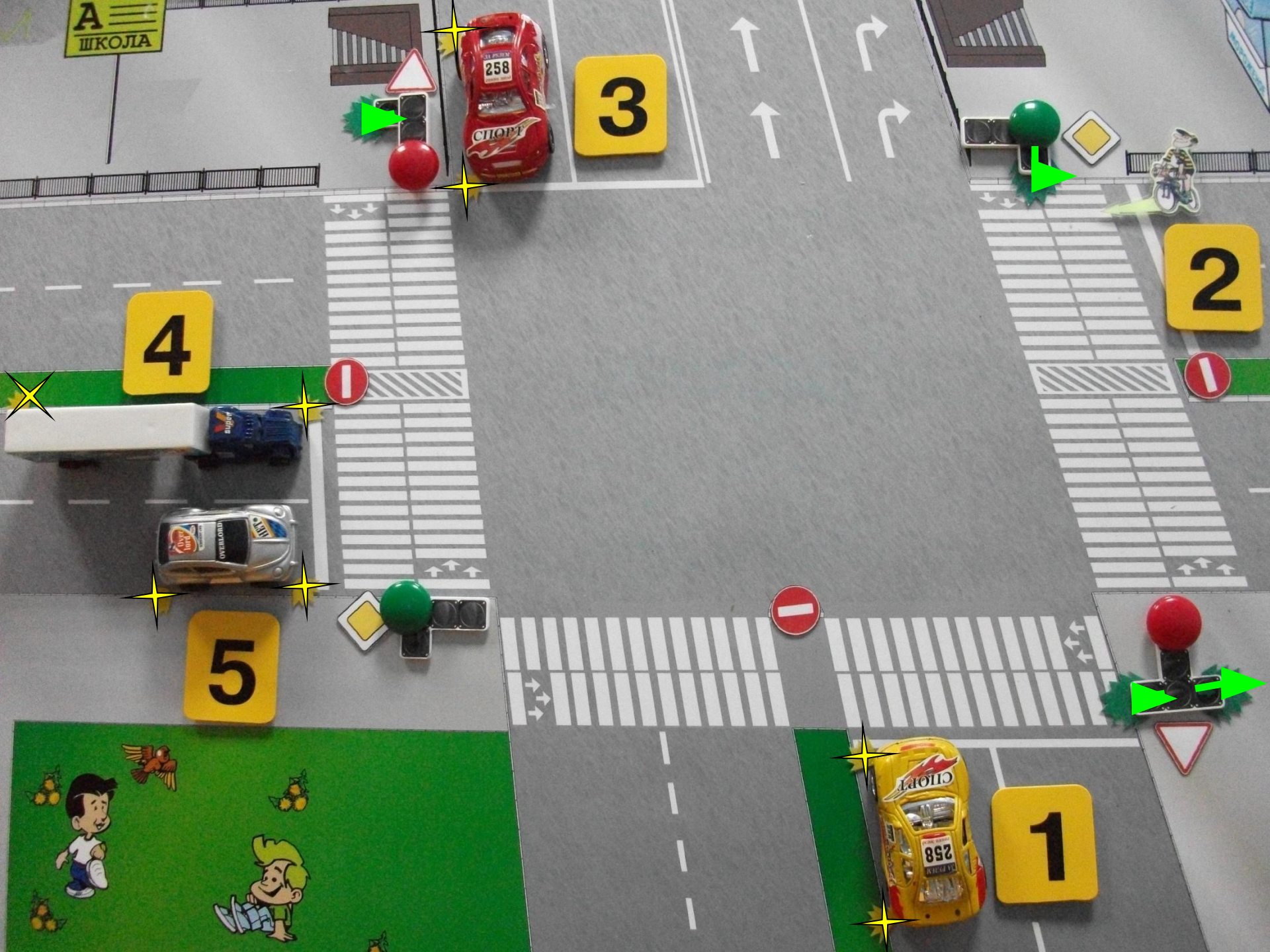

- Определите, кто проедет последним.

A
ШКОЛА
3
2
4
5
1

Вопрос № 7

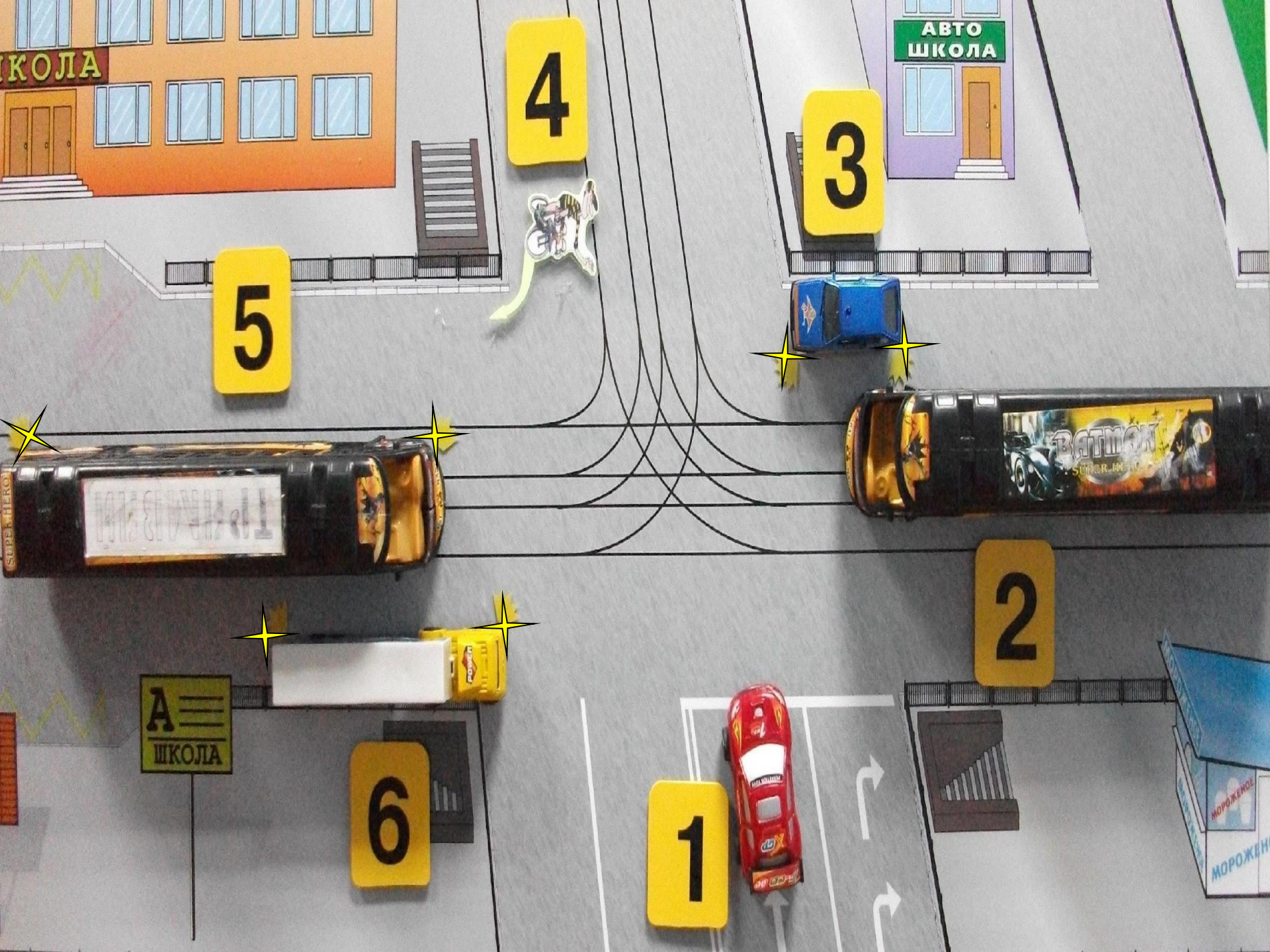

- В какой последовательности должны проехать перекресток транспортные средства?

ШКОЛА
АВТО ШКОЛА
4
3
5
2
6
1
ШКОЛА
МОРОЖЕНОЕ

Вопрос № 8

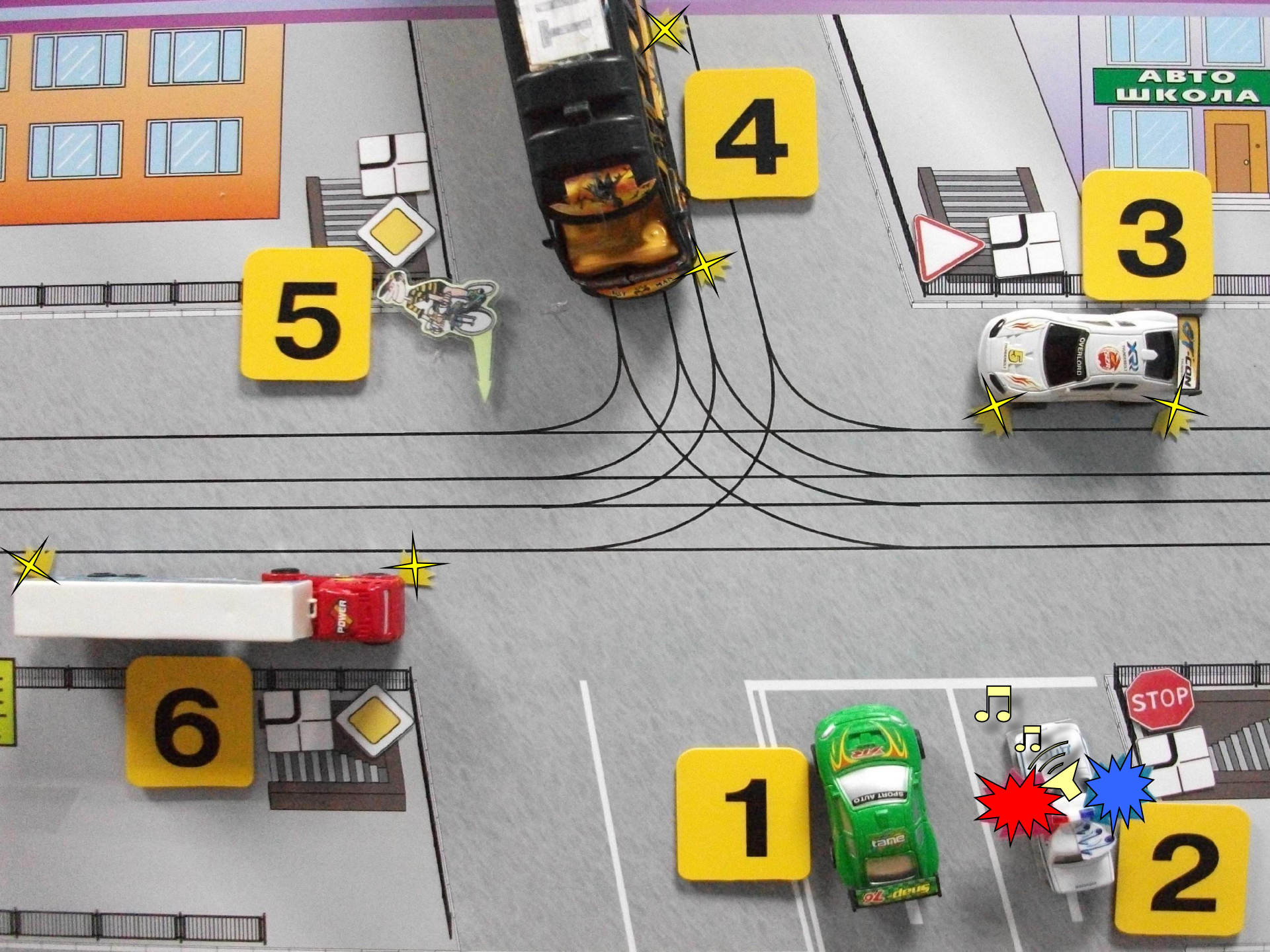

- Определите, кто проедет вторым.

АВТО
ШКОЛА
4
3
5
6
1
2
STOP

Вопрос № 9

- Определите, кто из велосипедистов не соблюдает ПДД.

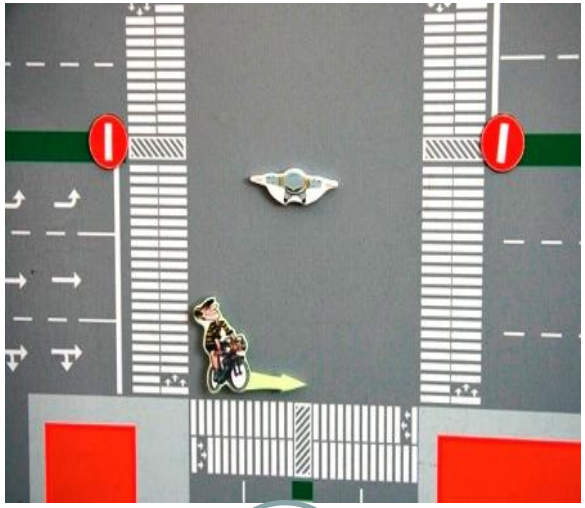

1

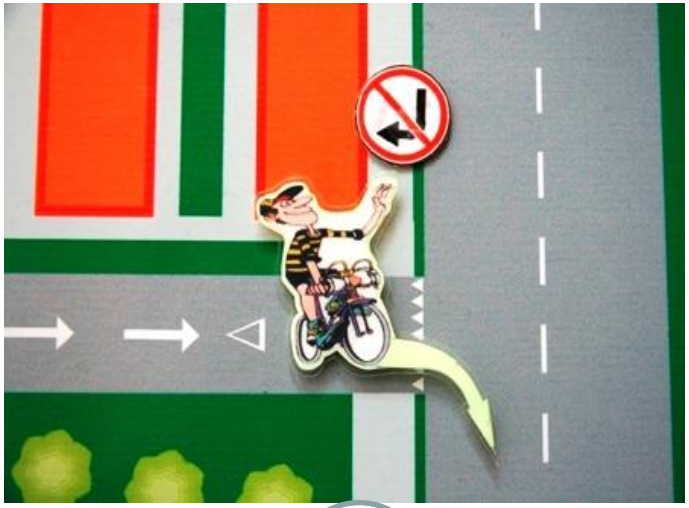

2

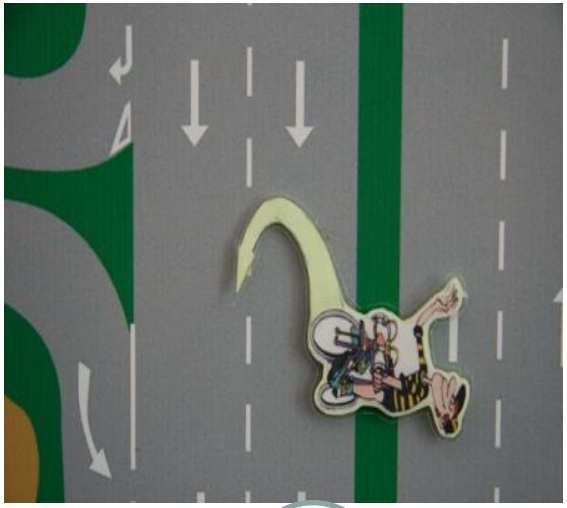

3

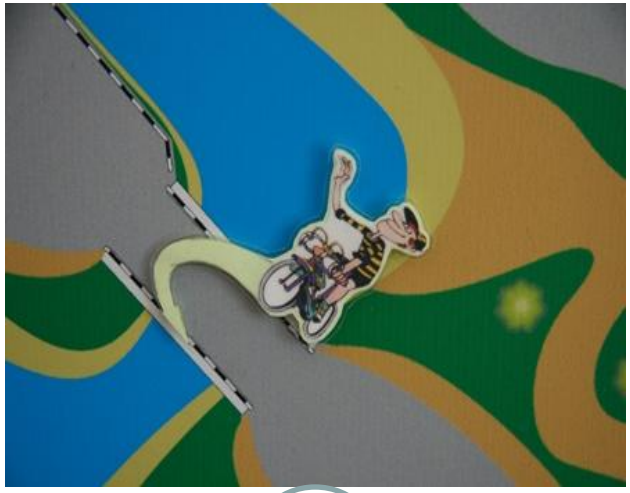

4

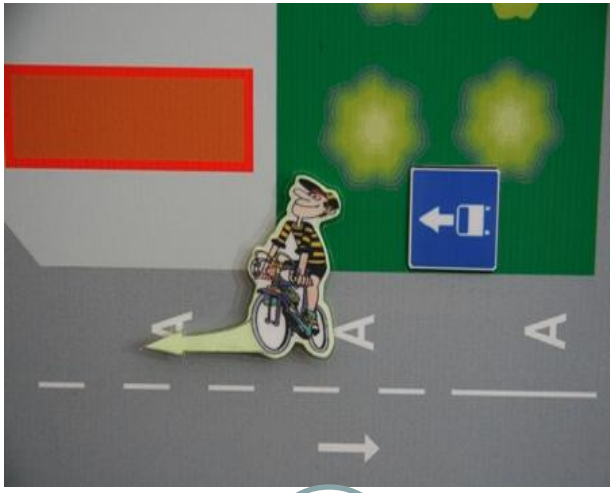

5

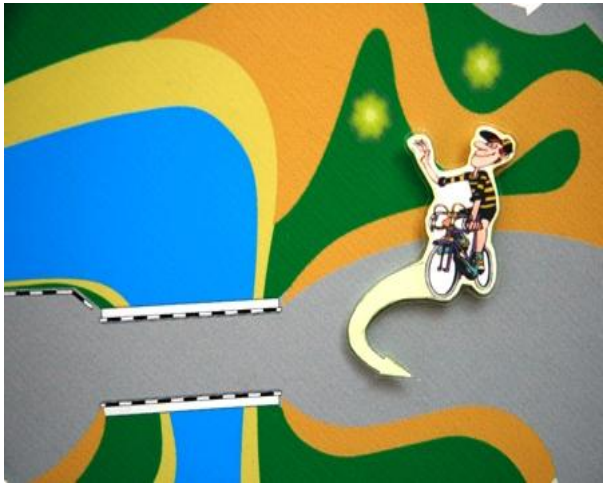

6

Вопрос № 10

Определите, кто из велосипедистов соблюдает ПДД.

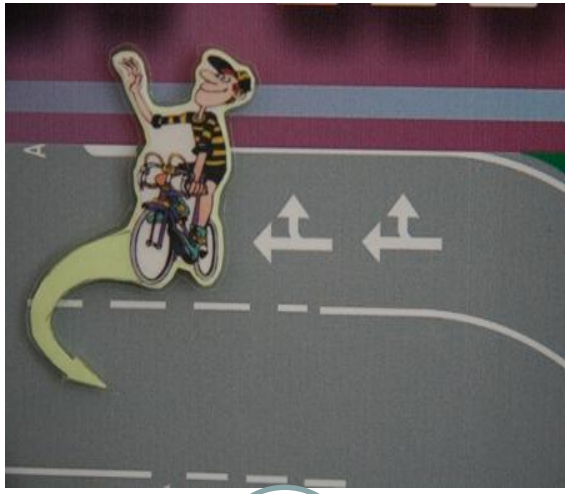

1

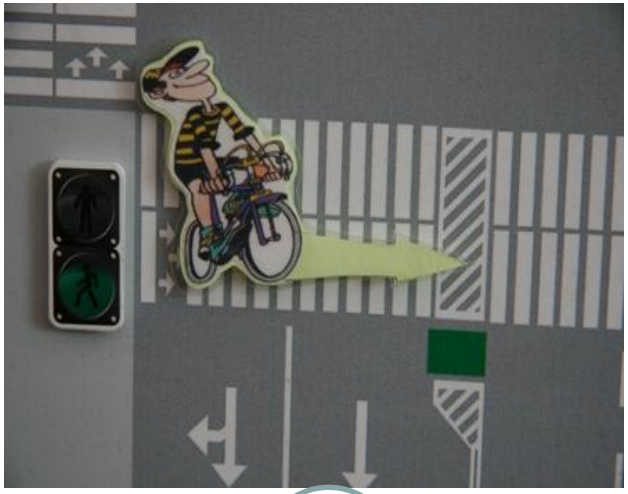

2

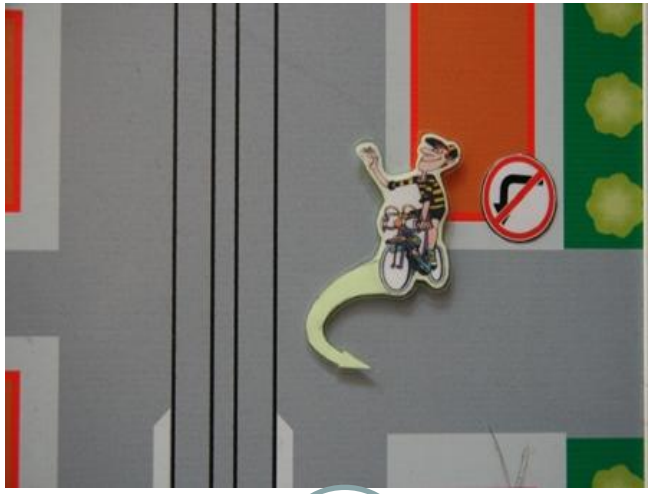

3

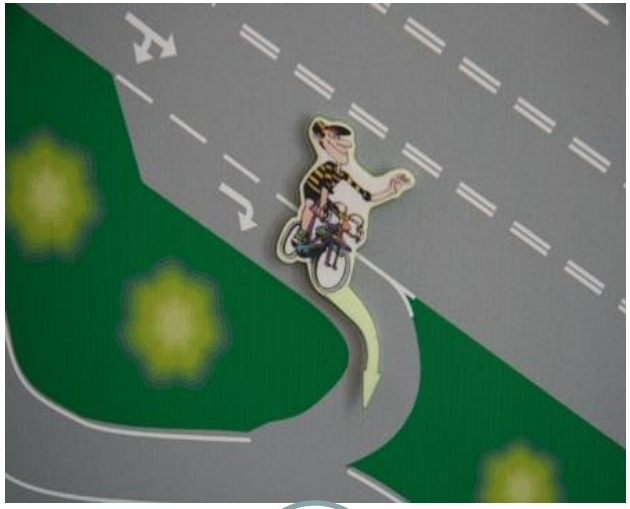

4

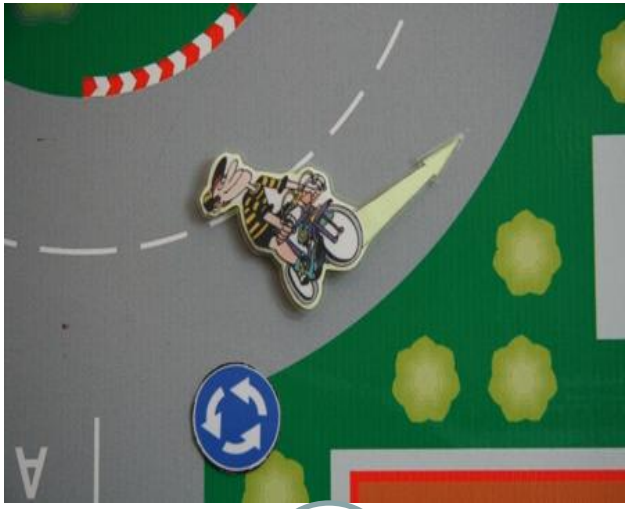

5

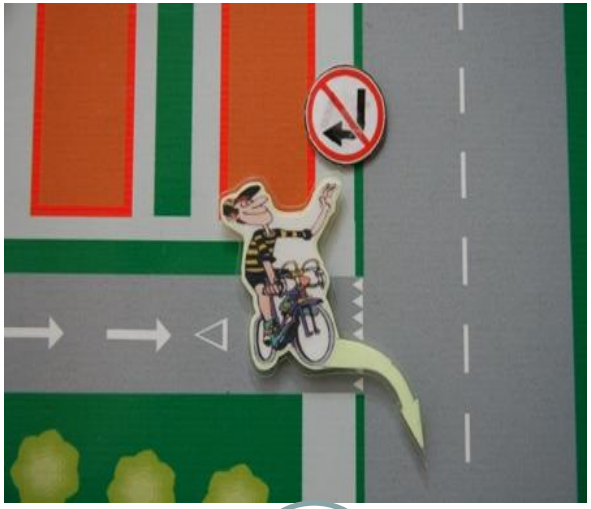

6

Вопрос № 11

- Определите, кто из пешеходов соблюдает ПДД.

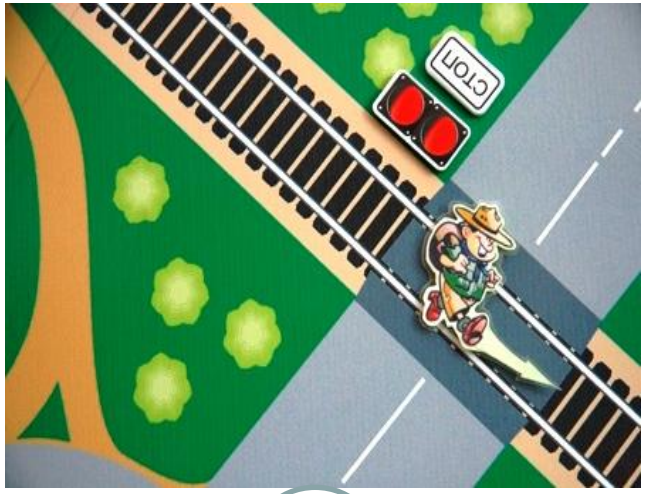

1

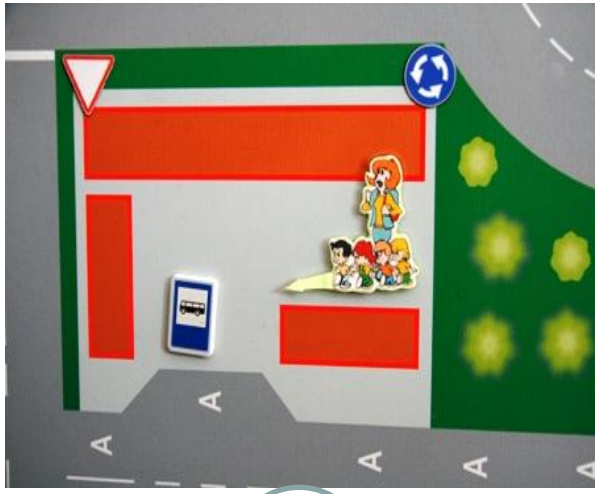

2

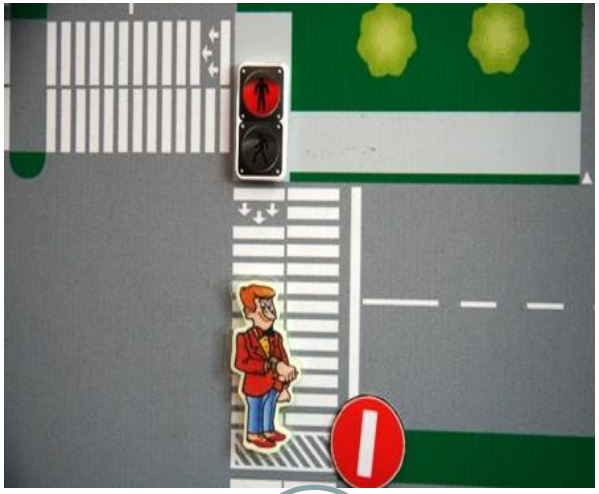

3

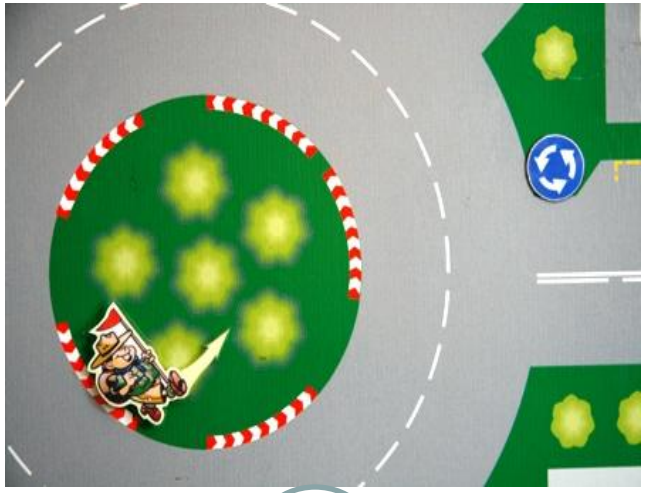

4

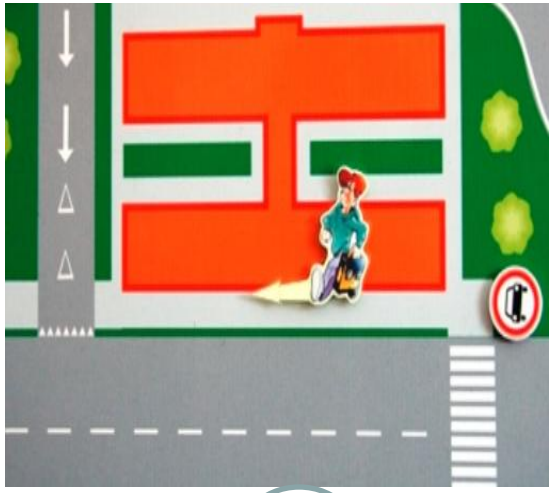

5

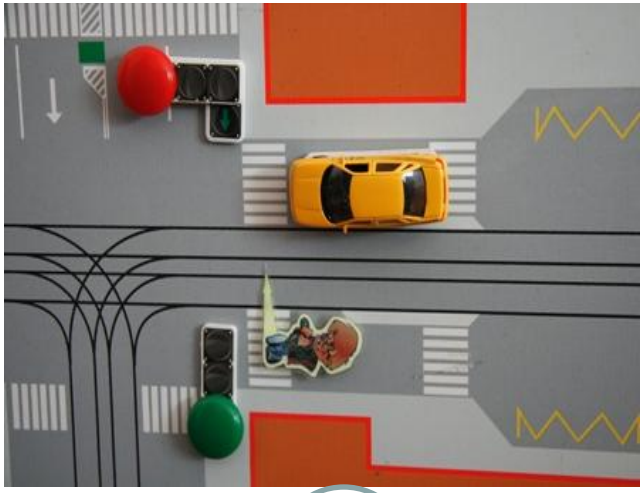

6

Вопрос № 12

Определите, кто из пешеходов не соблюдает ПДД.

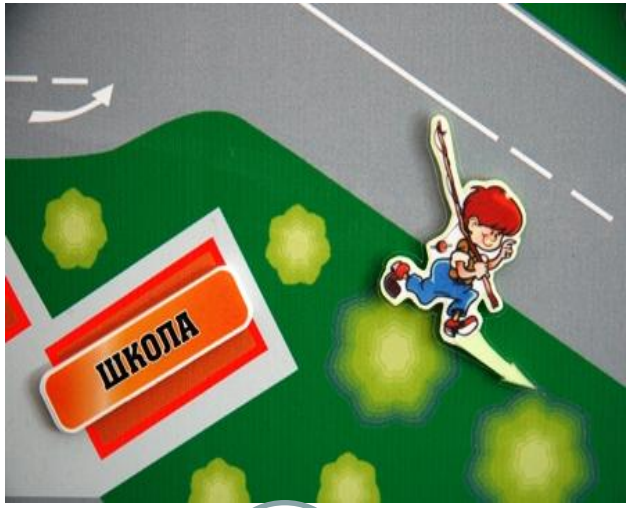

1

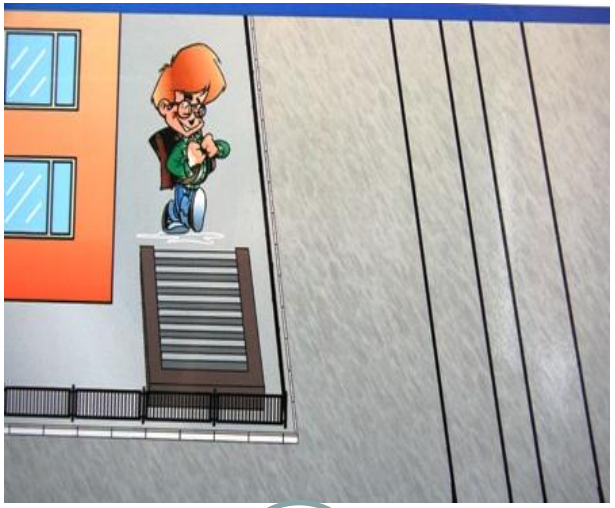

2

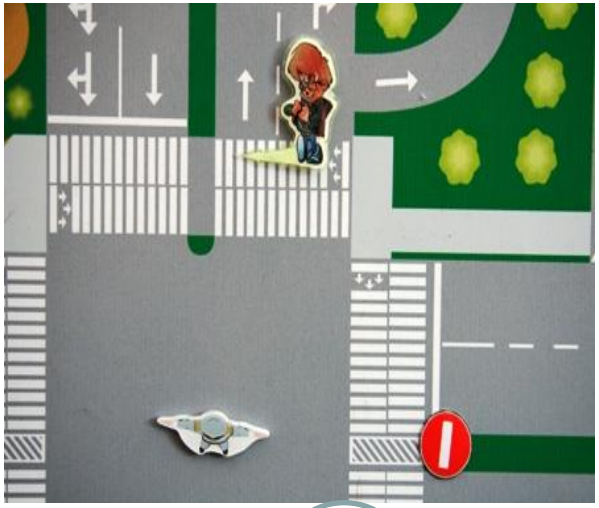

3

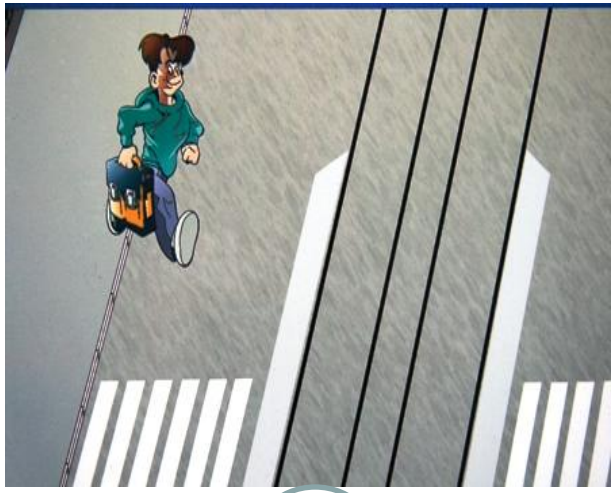

4

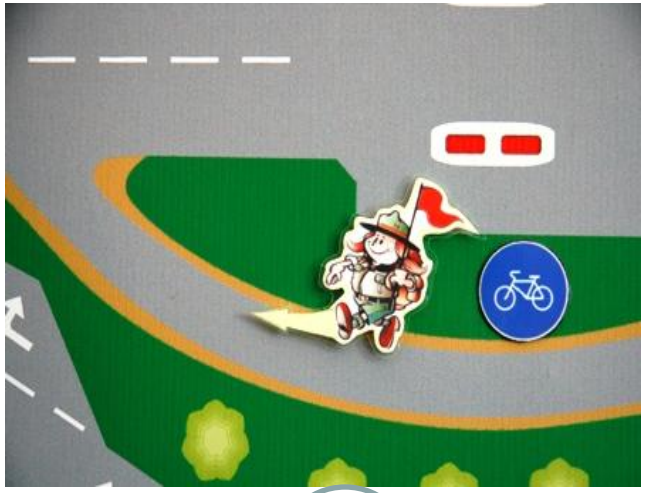

5

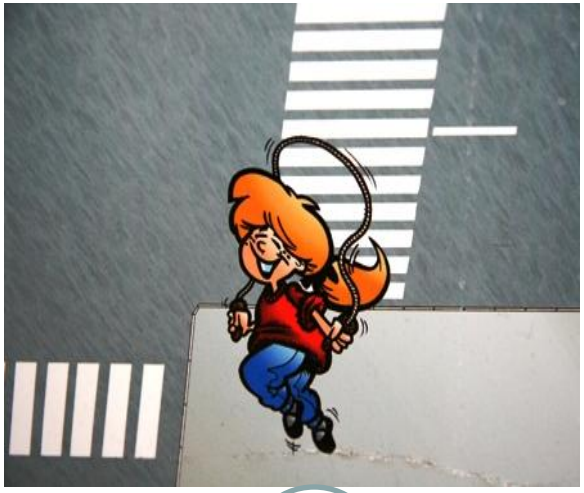

6

Вопрос № 13

- *Определите, кто из пассажиров не соблюдает правила поведения в общественном транспорте и в автомобиле?*

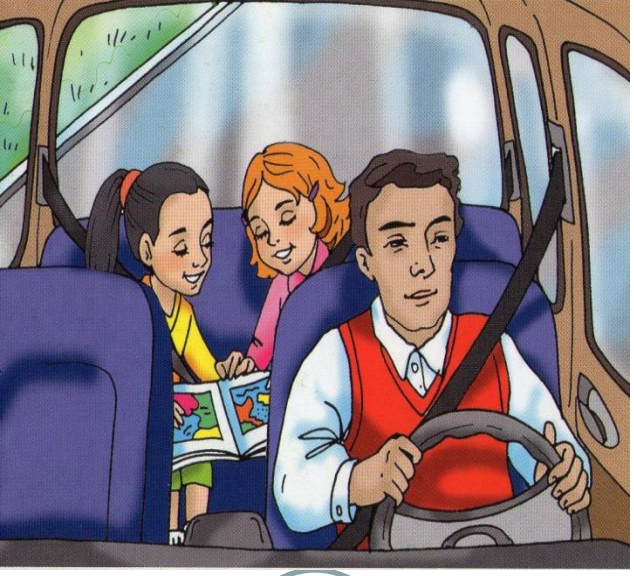

1

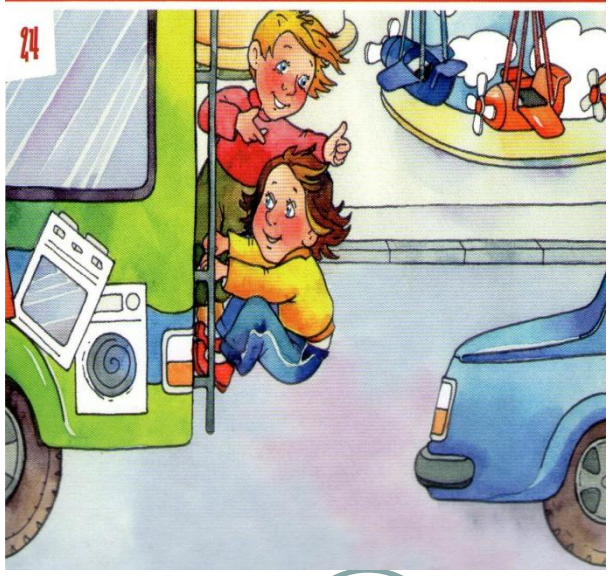

2

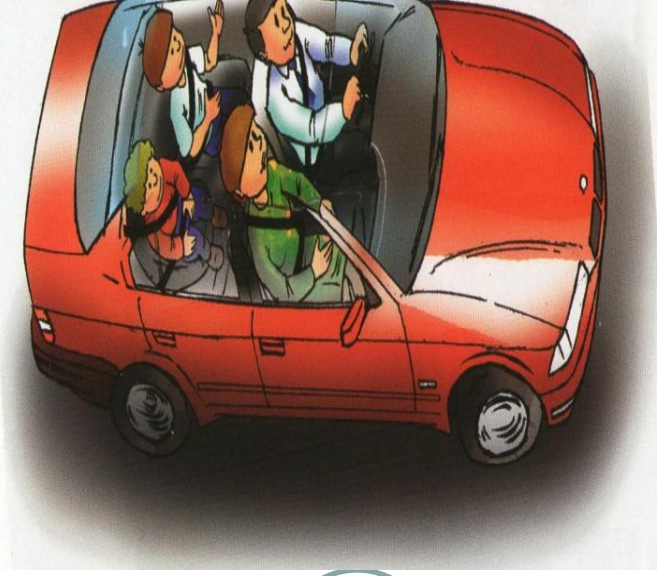

3

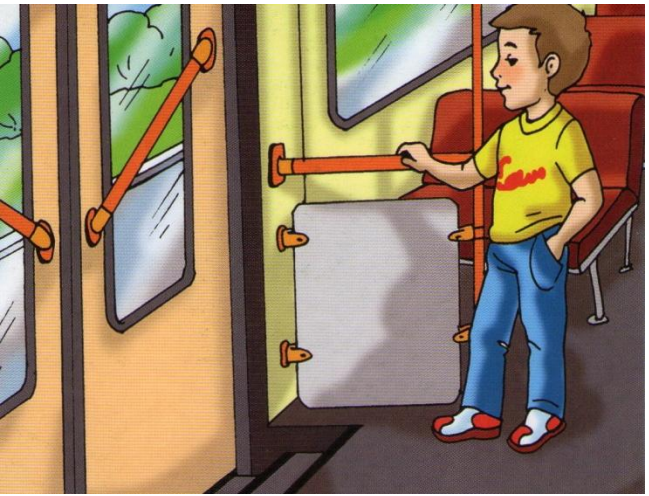

4

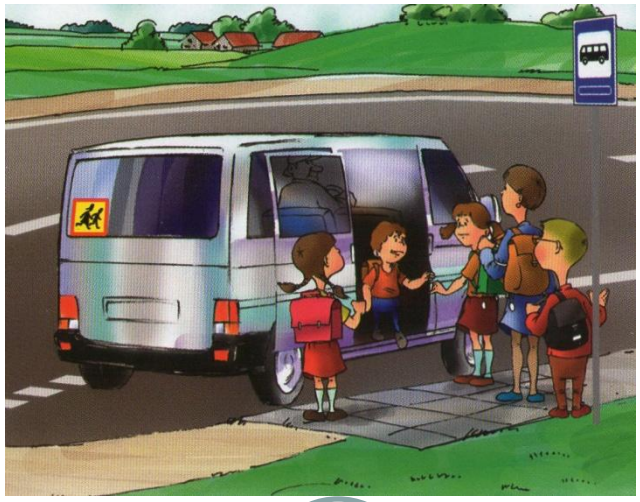

5

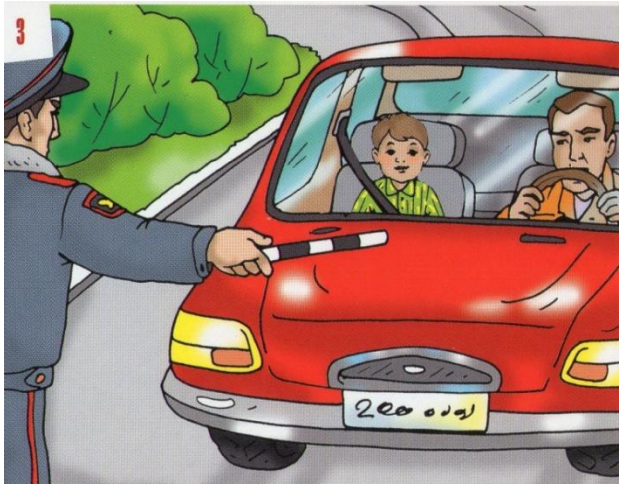

6

Вопрос № 14

Определите, кто из пассажиров не соблюдает правила поведения в общественном транспорте и в автомобиле?

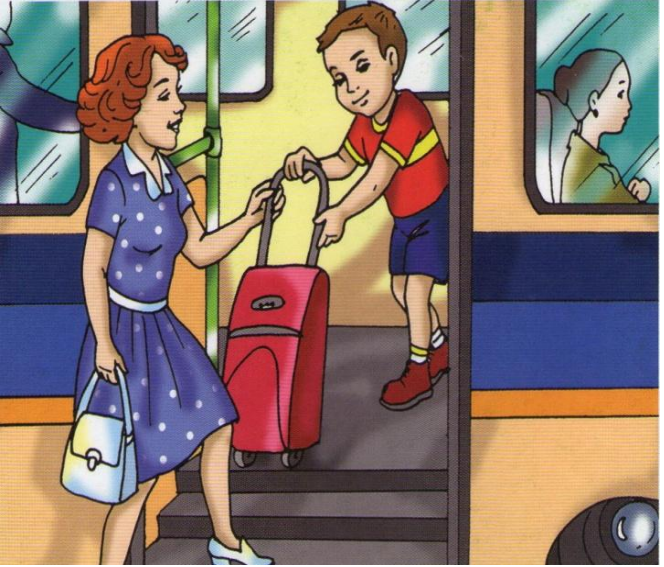

1

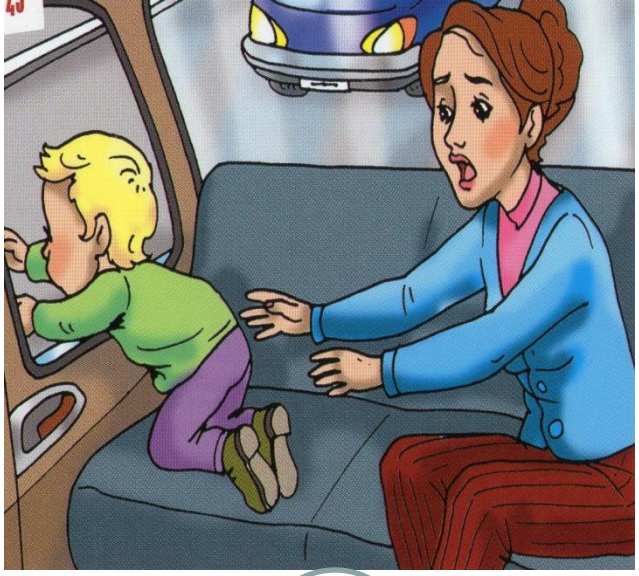

2

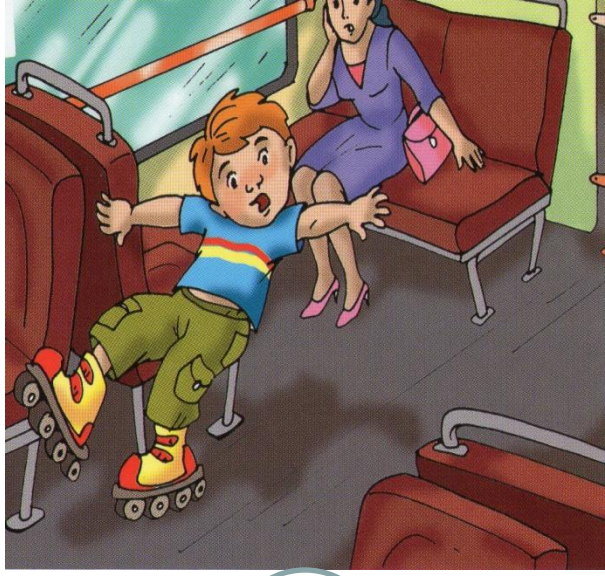

3

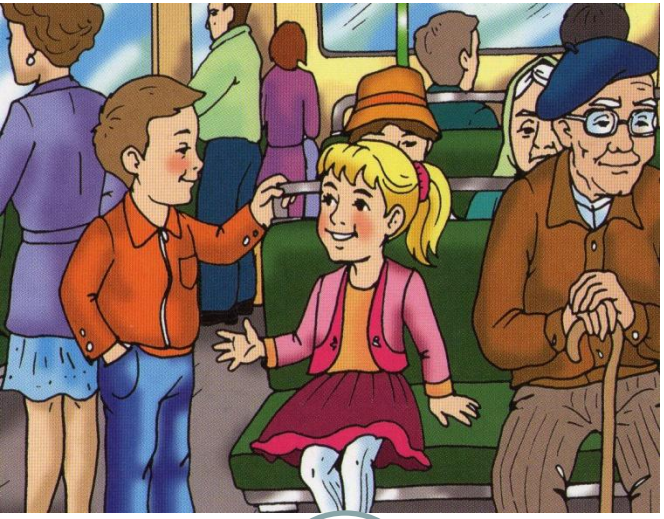

4

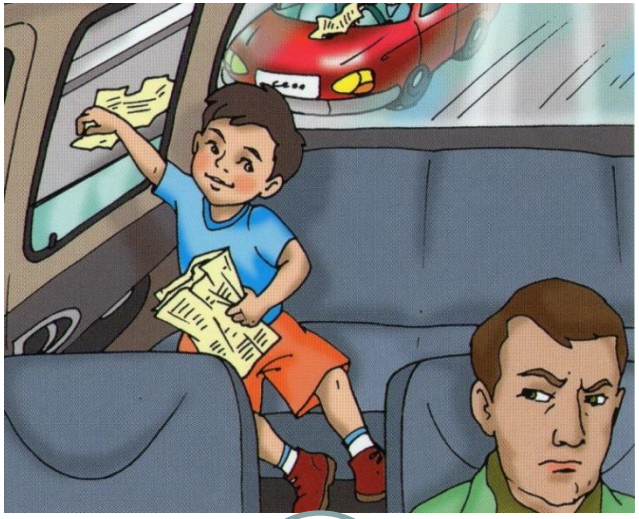

5

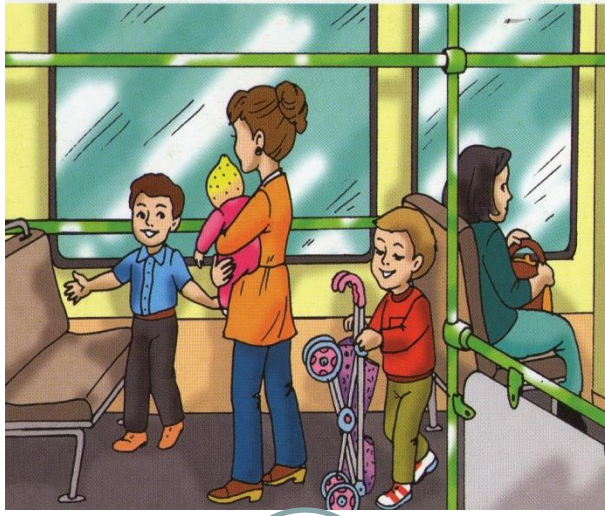

6

Конец задания

Ответы

1. 2, 3
2. 1
3. 1, 2
4. 1, 3
5. 5, 1, 2, 3, -
6. 1
7. 2, 5, 4, 1, 6, 3
8. 4
9. 3, 4, 5
10. 3, 4, 5, 6
11. 2, 3, 5, 6
12. 4, 6
13. 2, 6
14. 2, 3, 5