Замкнутые и незамкнутые кривые линии

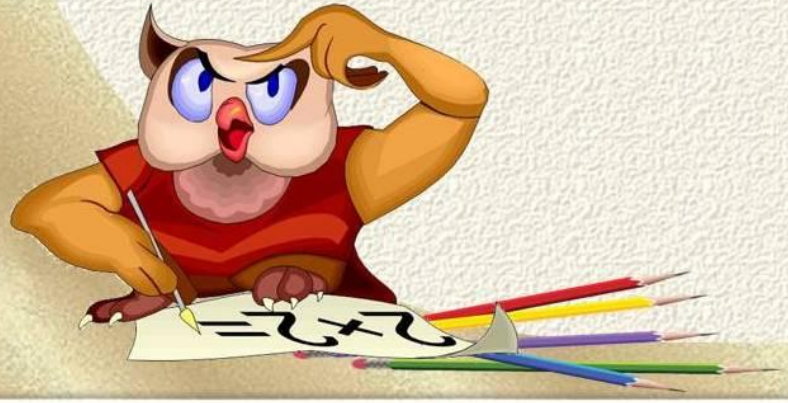

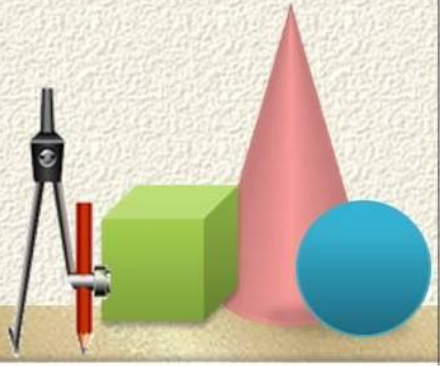

На какие группы можно разбить фигуры?

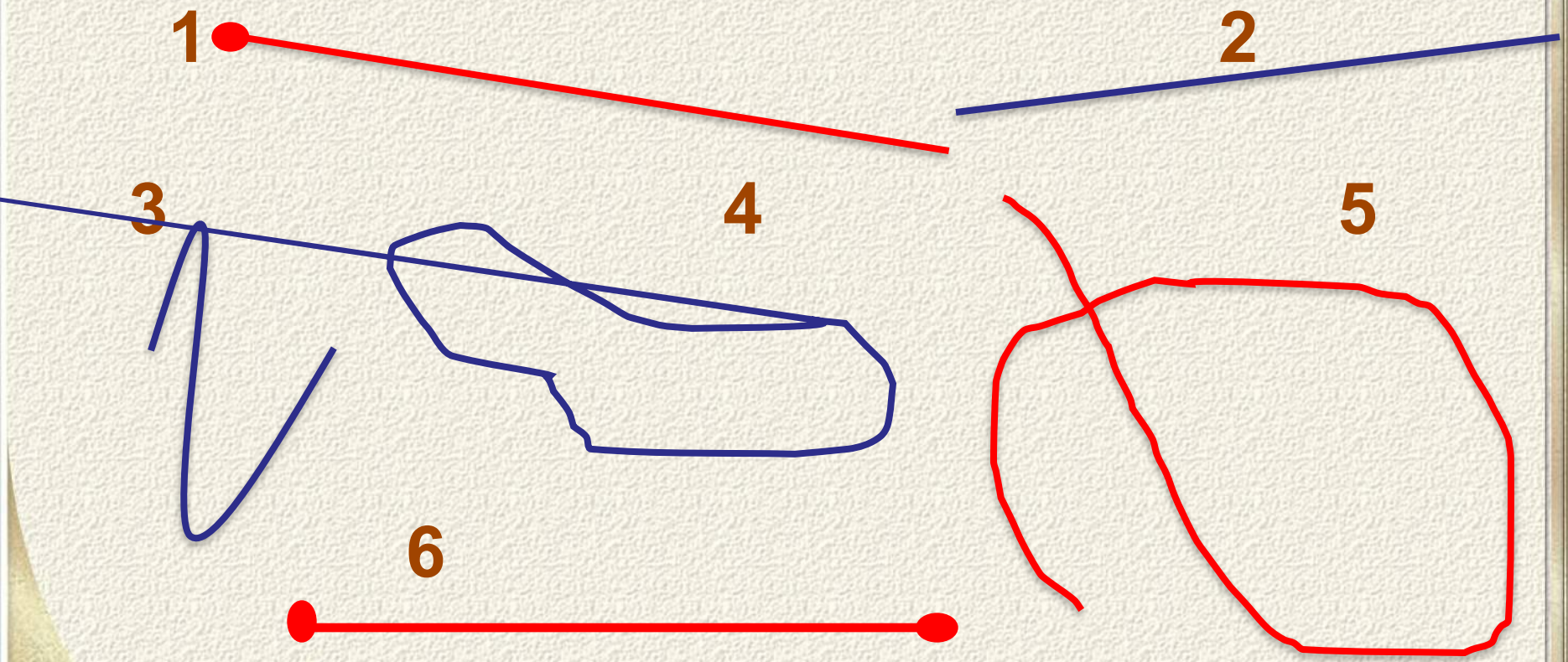

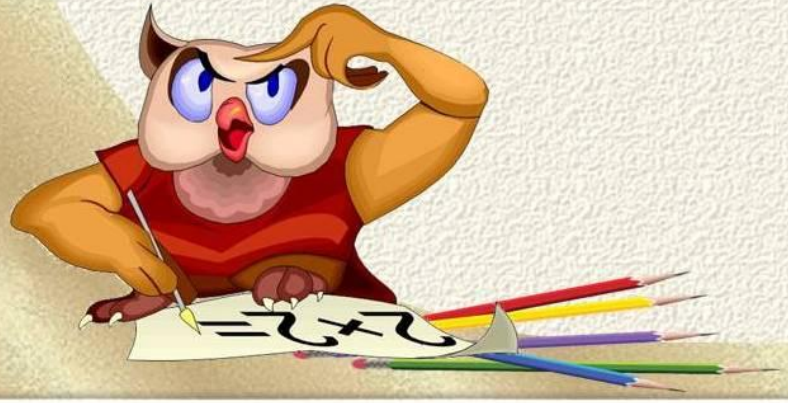

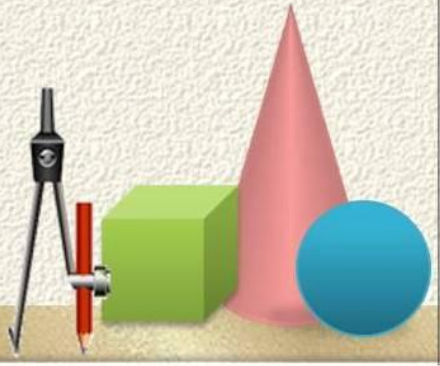

На какие группы можно разбить кривые линии?

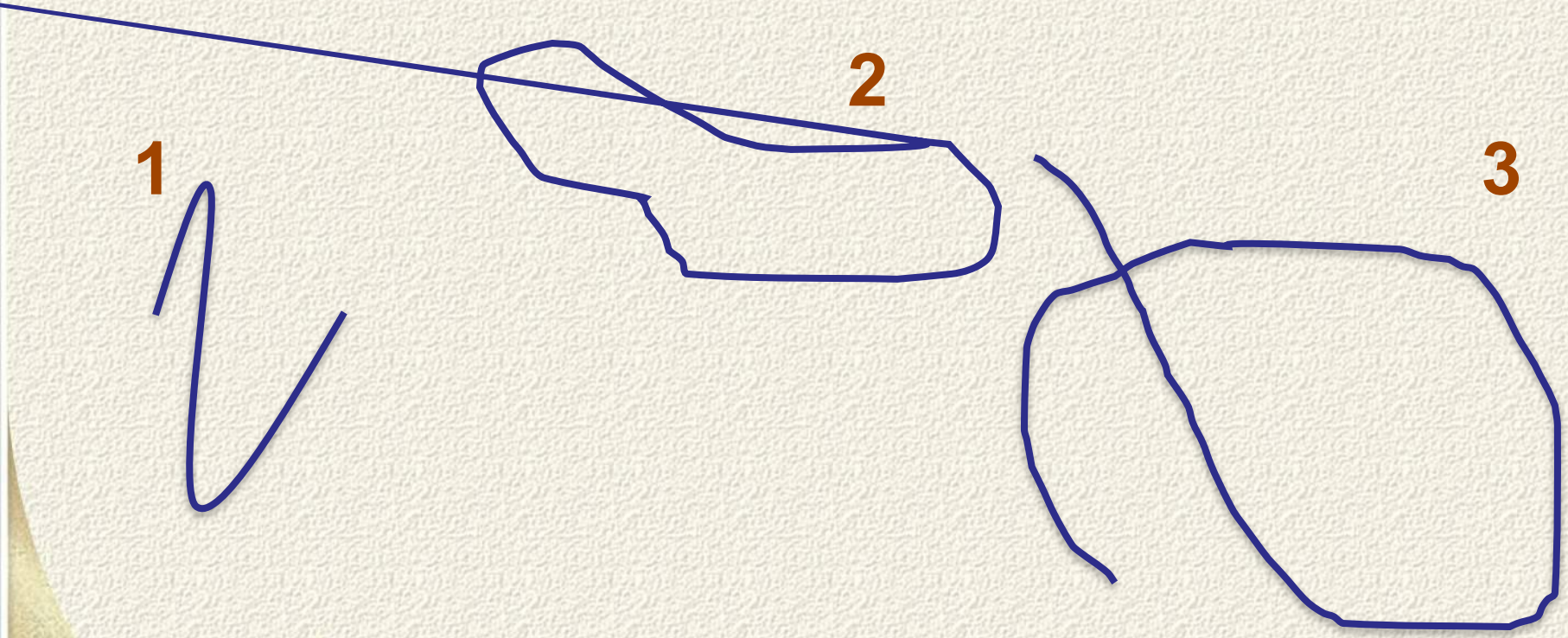

Катя хочет погулять по лугу. Помоги ей выбрать дорожку, которая обязательно вернёт её домой.

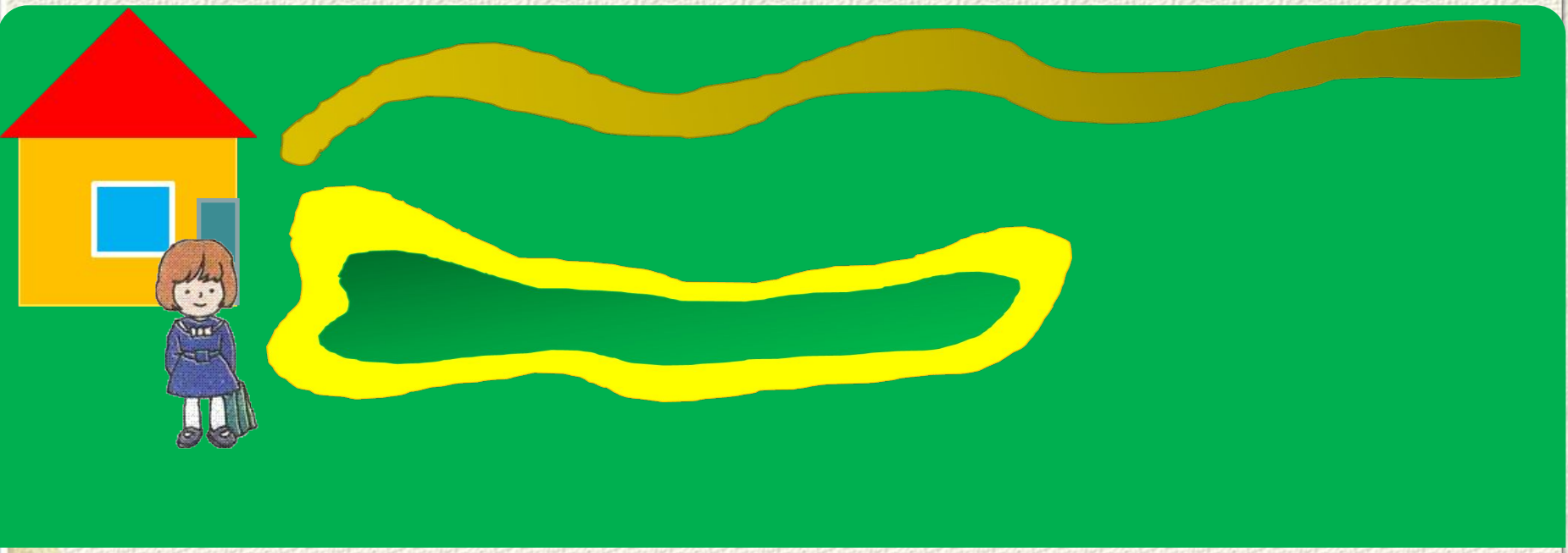

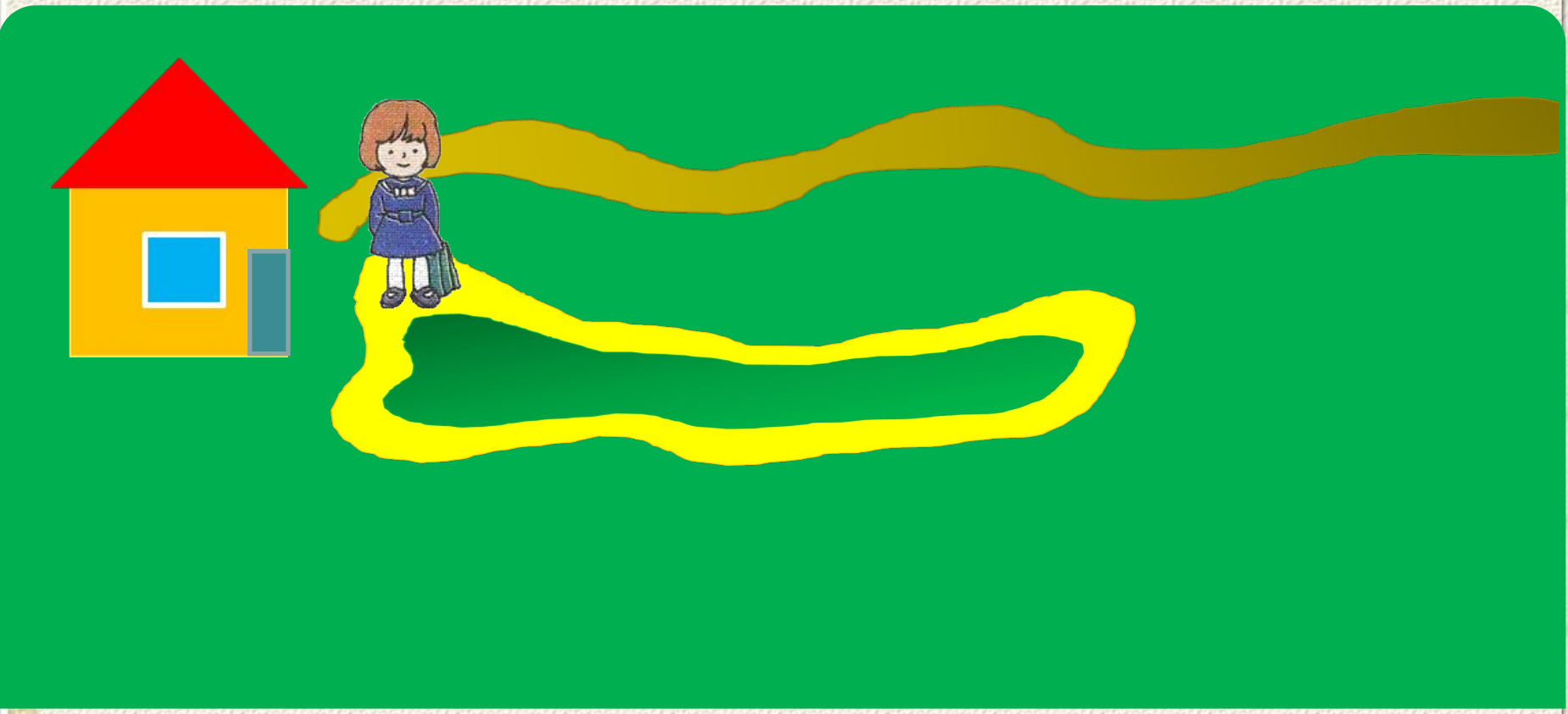

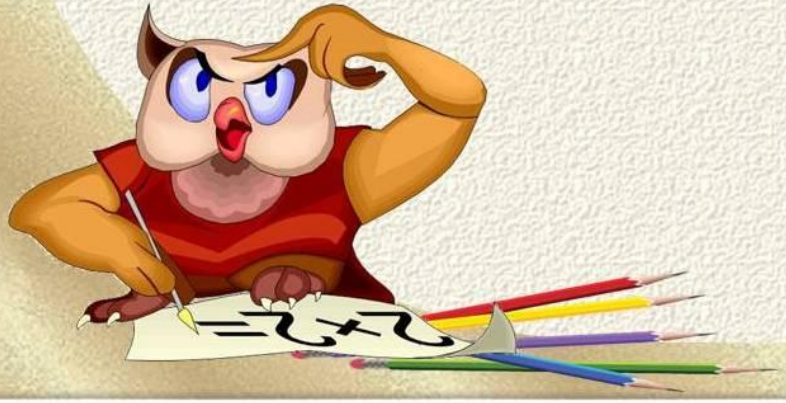
2+2=

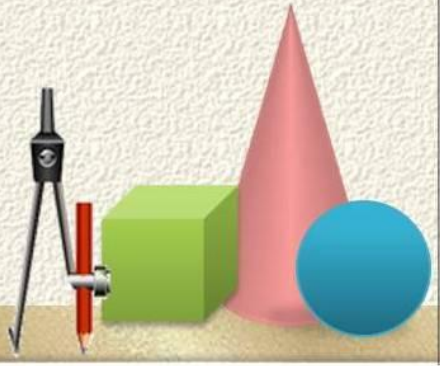

На какие группы можно разбить кривые линии?

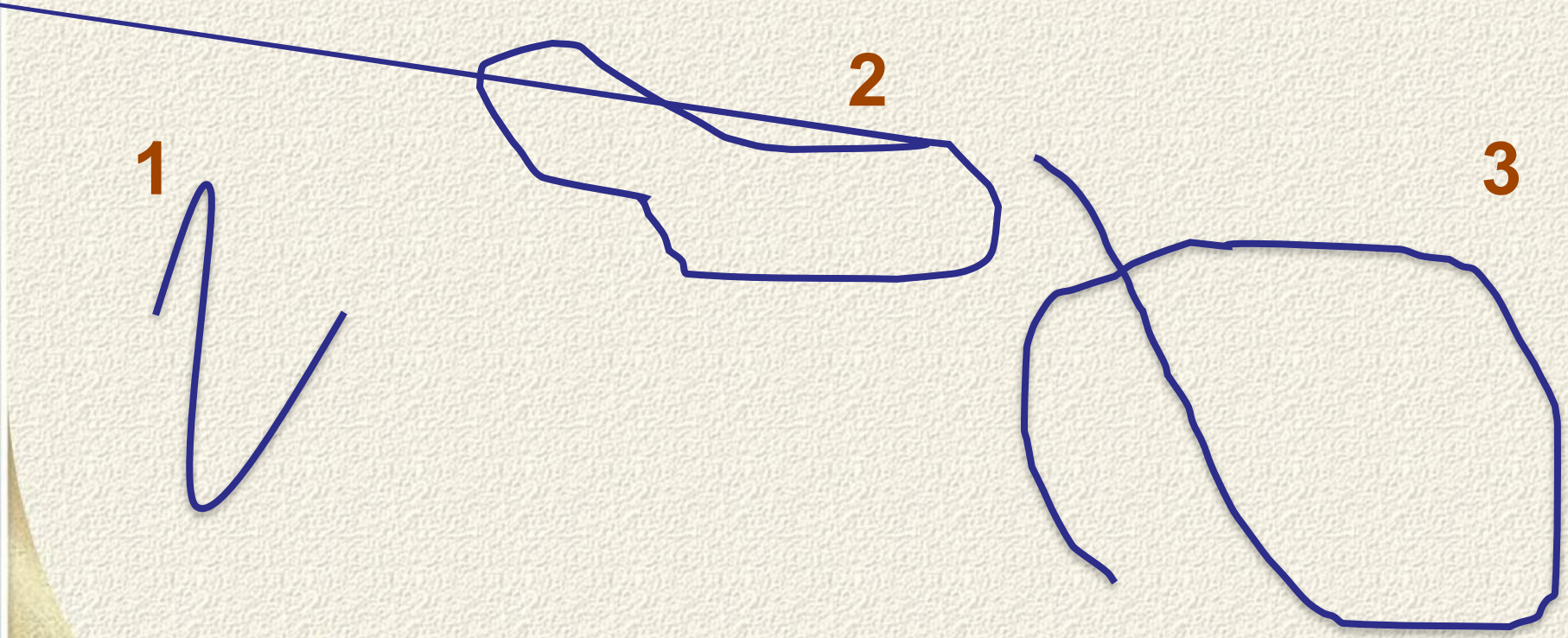