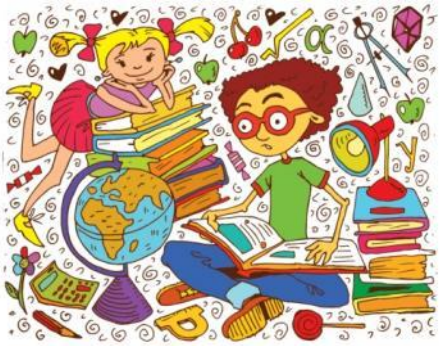
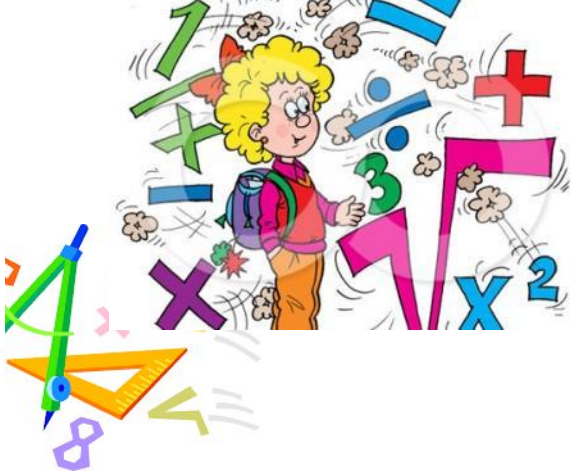
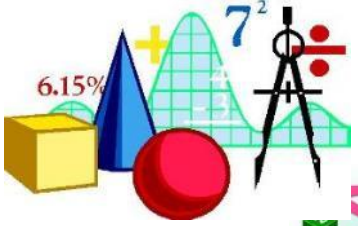

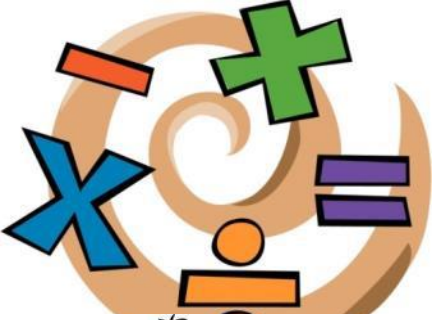
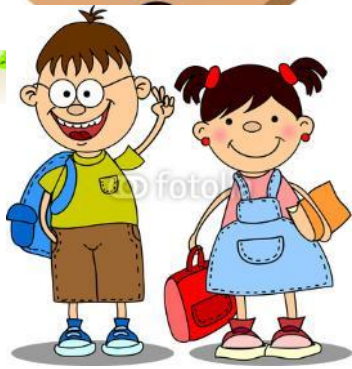

Игра – викторина «Юные математики»

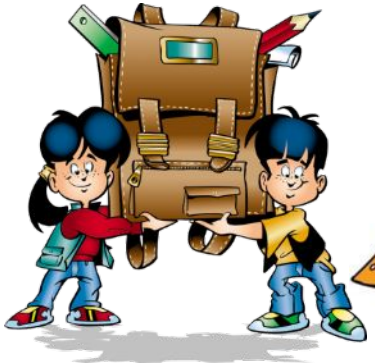
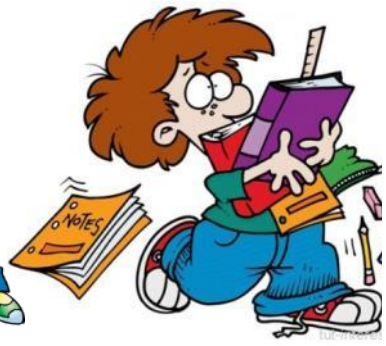

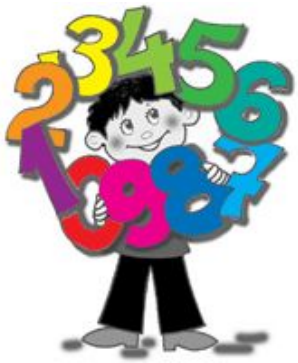
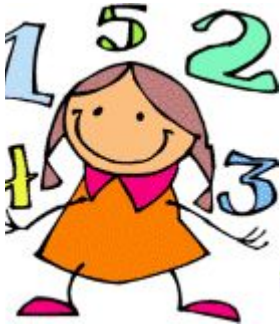
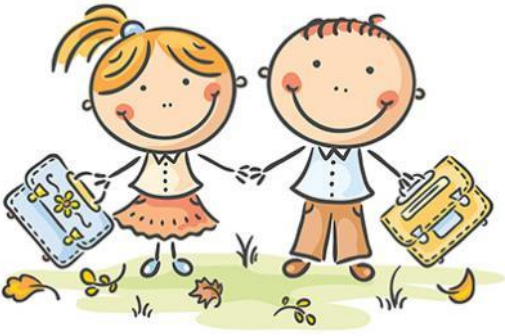

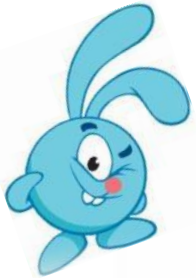

Назовите сколько разновидностей шаров у Клоуна?

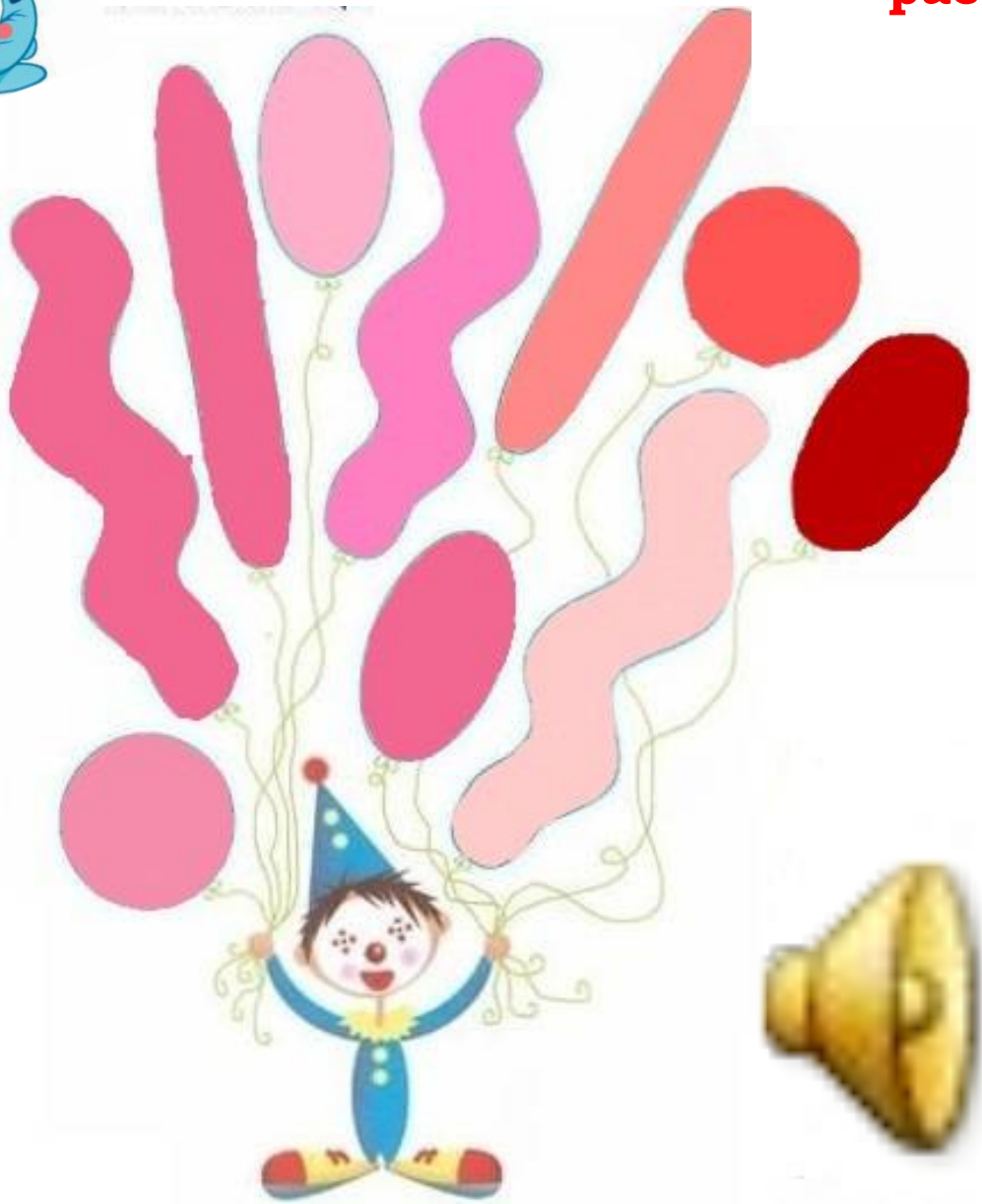

Правильный ответ:

4

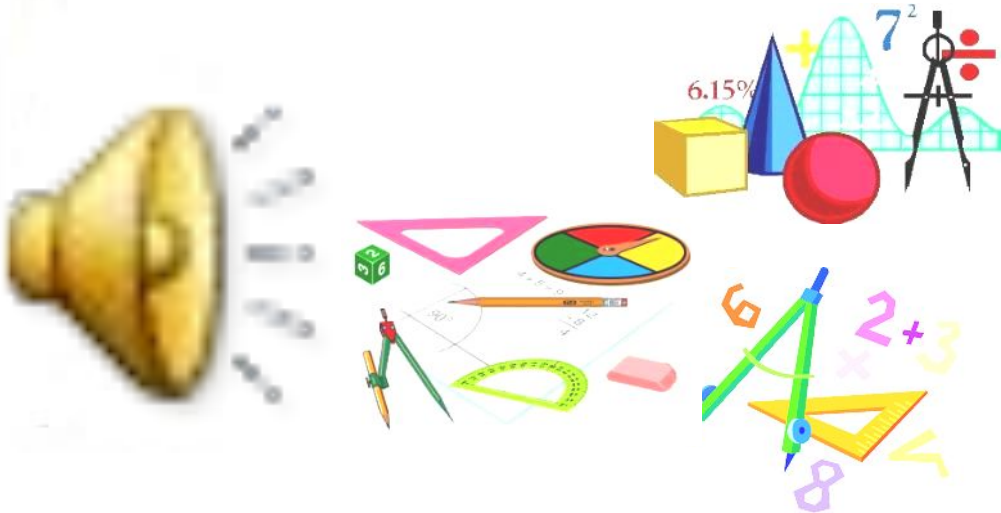

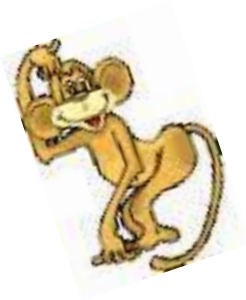

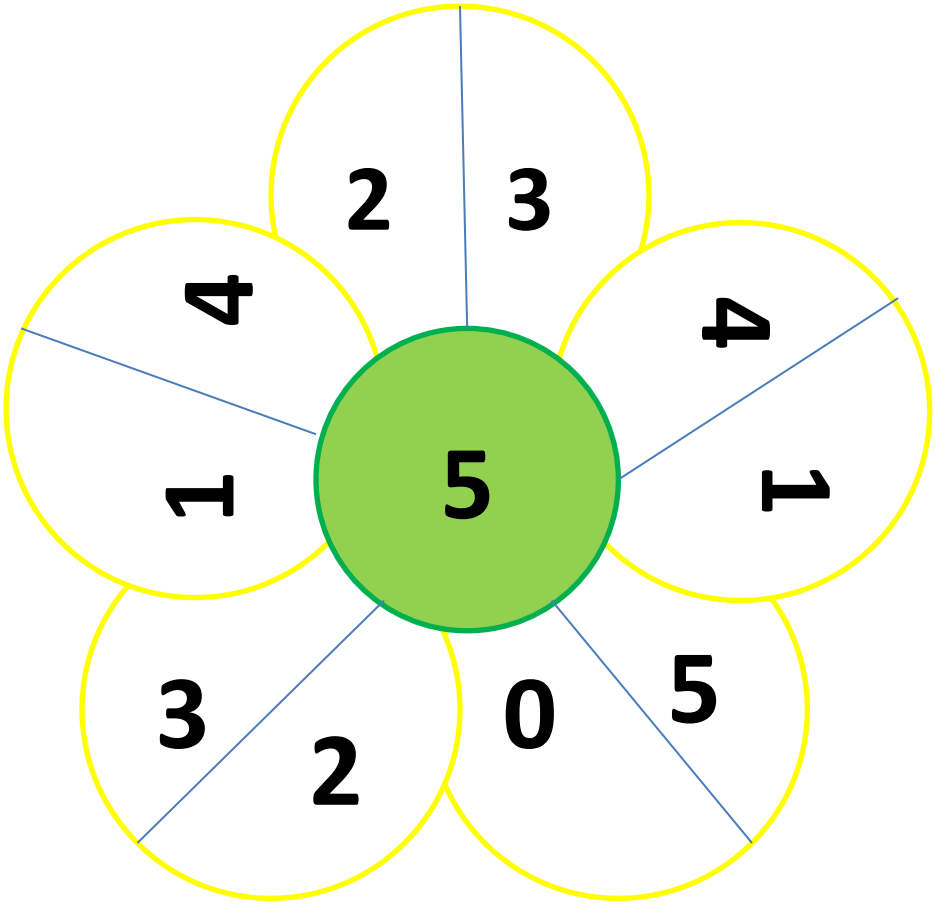

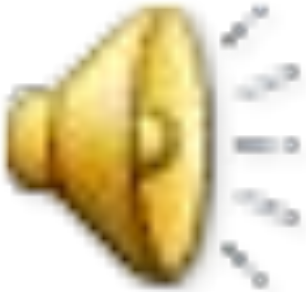

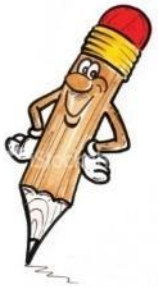

Впиши недостающие числа так, чтобы в каждом лепестке при сложении получилось то же число, что и в серединке цветка.

Расставьте цифры на циферблате

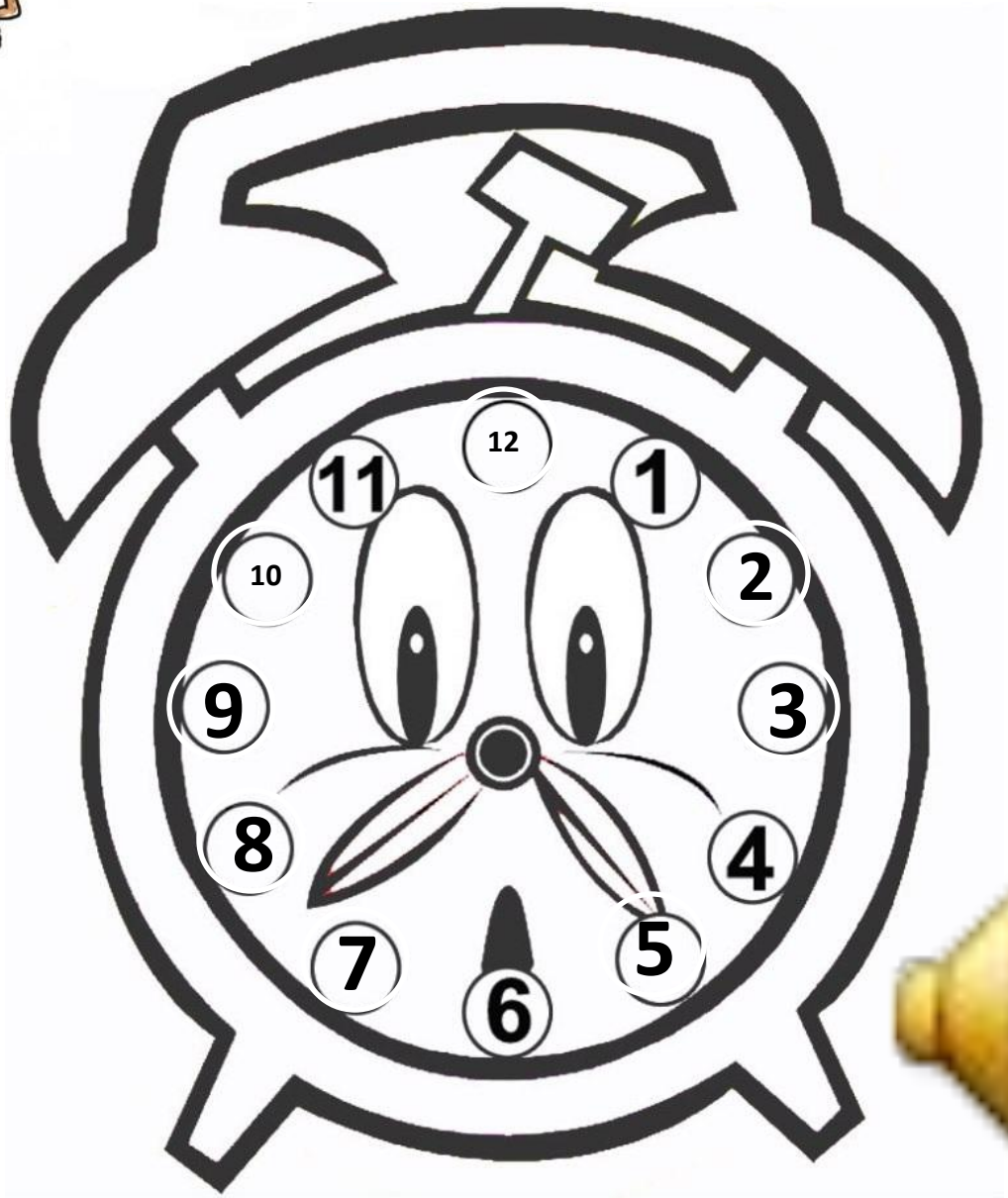

Правильный ответ:

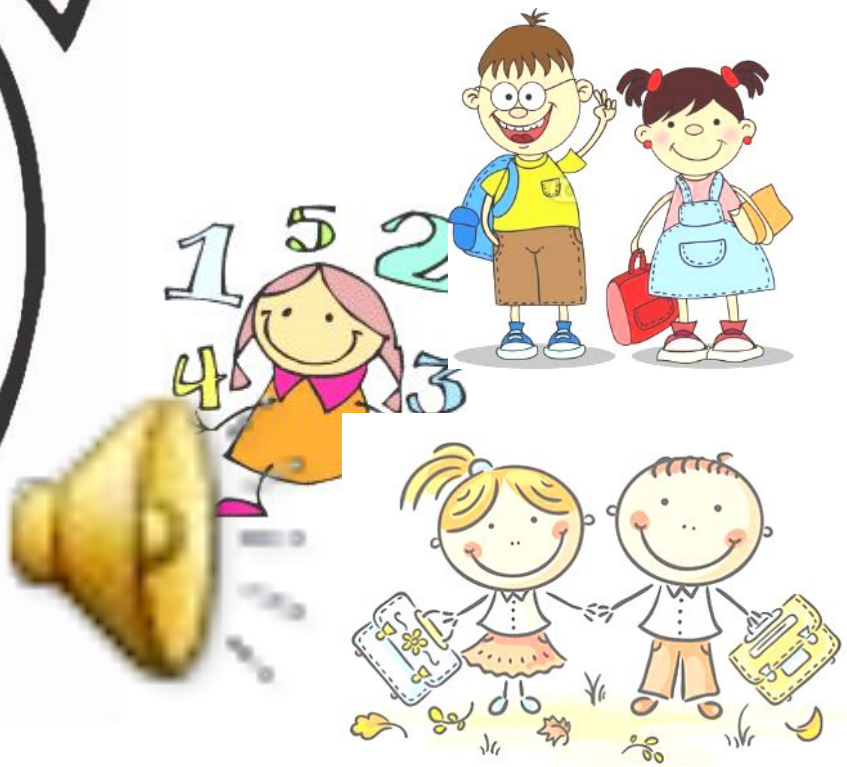

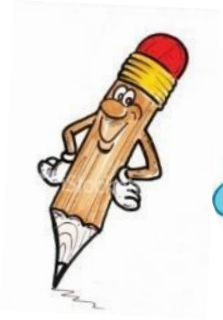

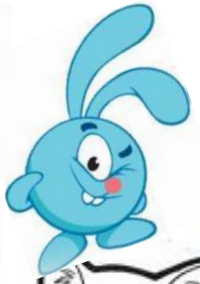

Напишите цифры от 1 до 10 начиная с самого маленького до самого большого котенка

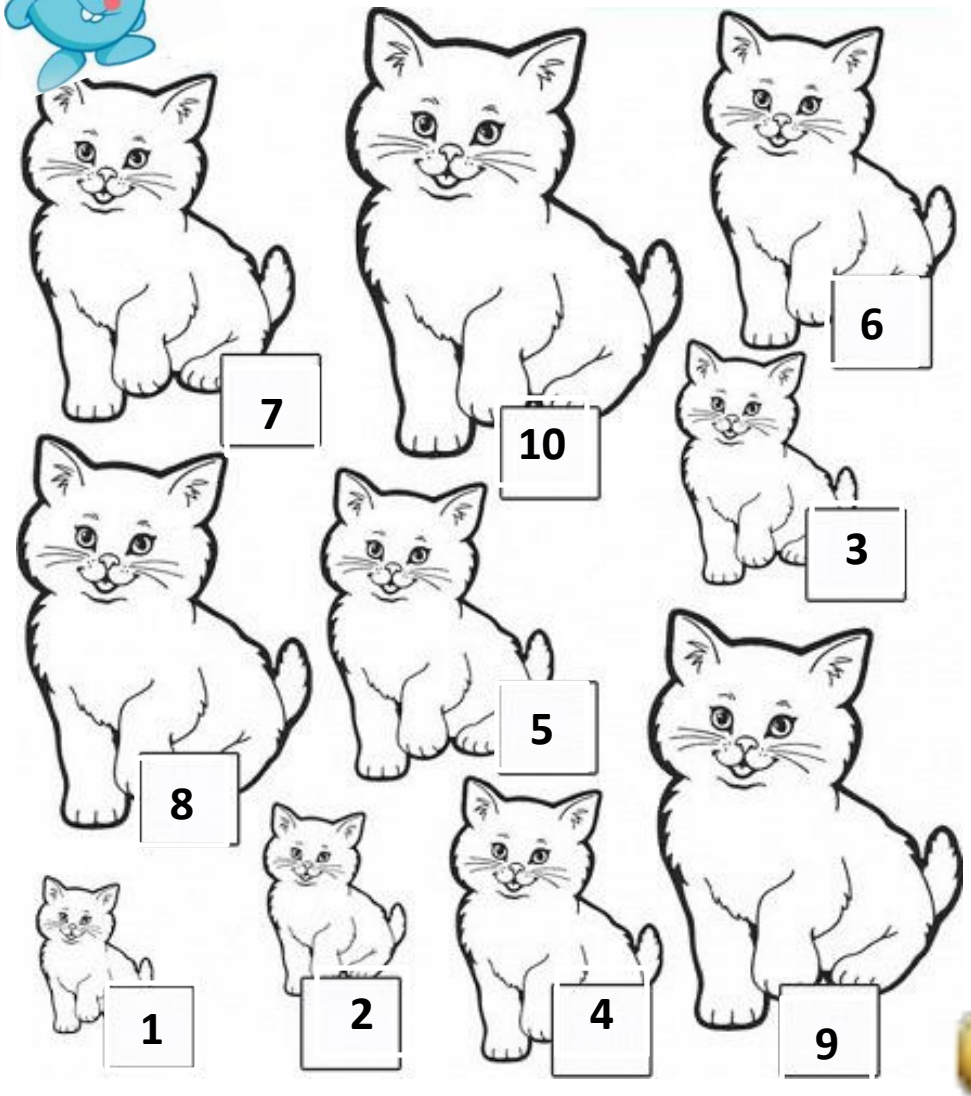

Правильный ответ:

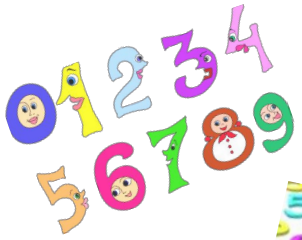

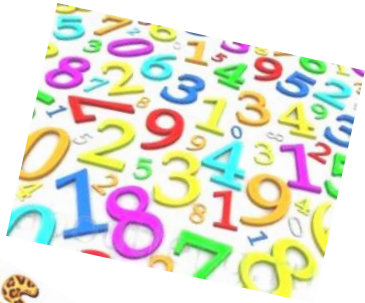

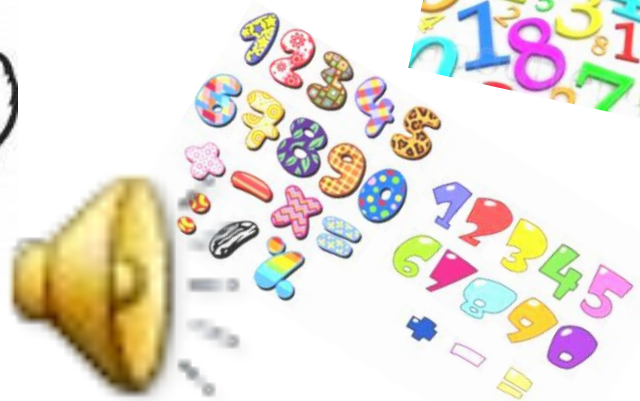

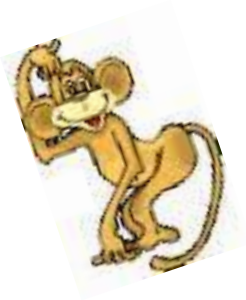

В каком кошельке больше всего количество монет, а в каком больше всего денег?

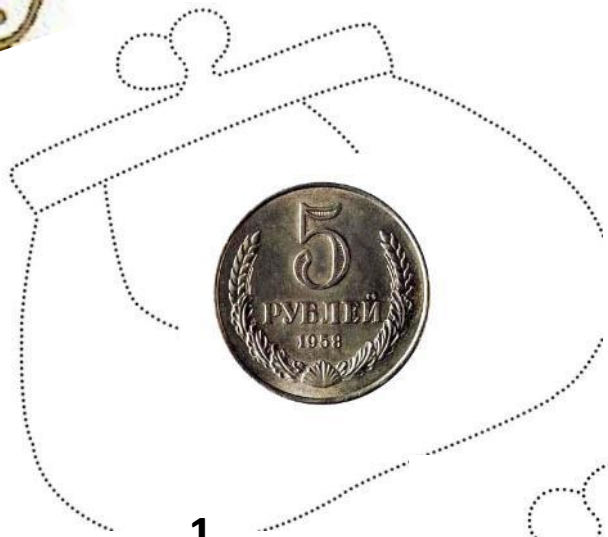

1

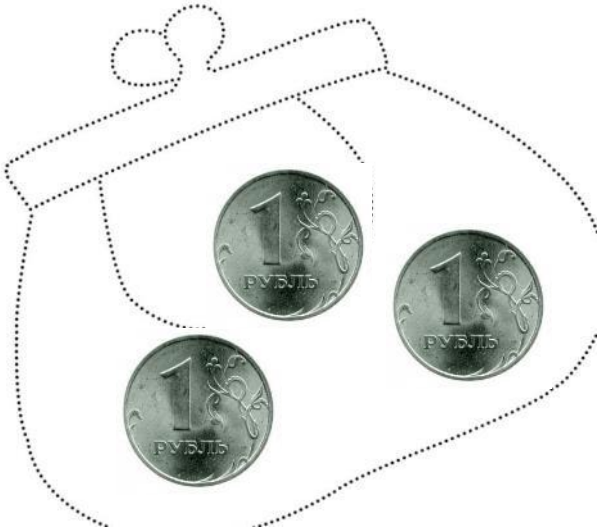

3

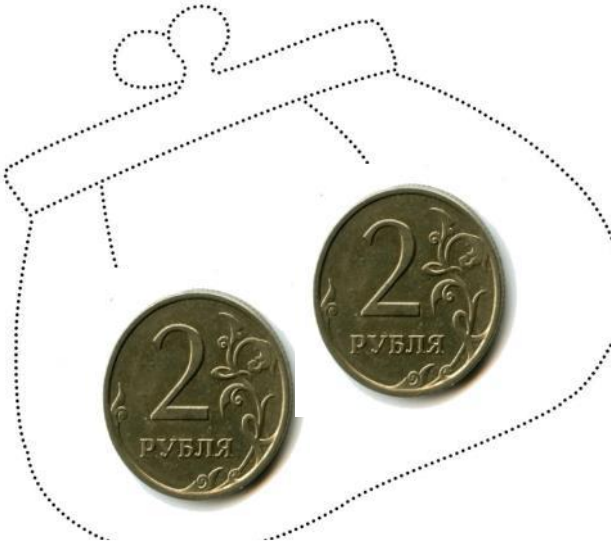

2

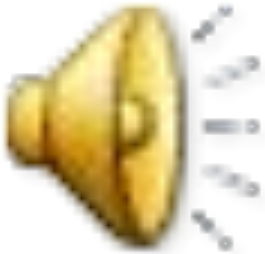

Правильный ответ:

3

1

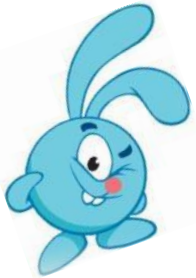

Какому медвежонку достанется горшочек с медом?

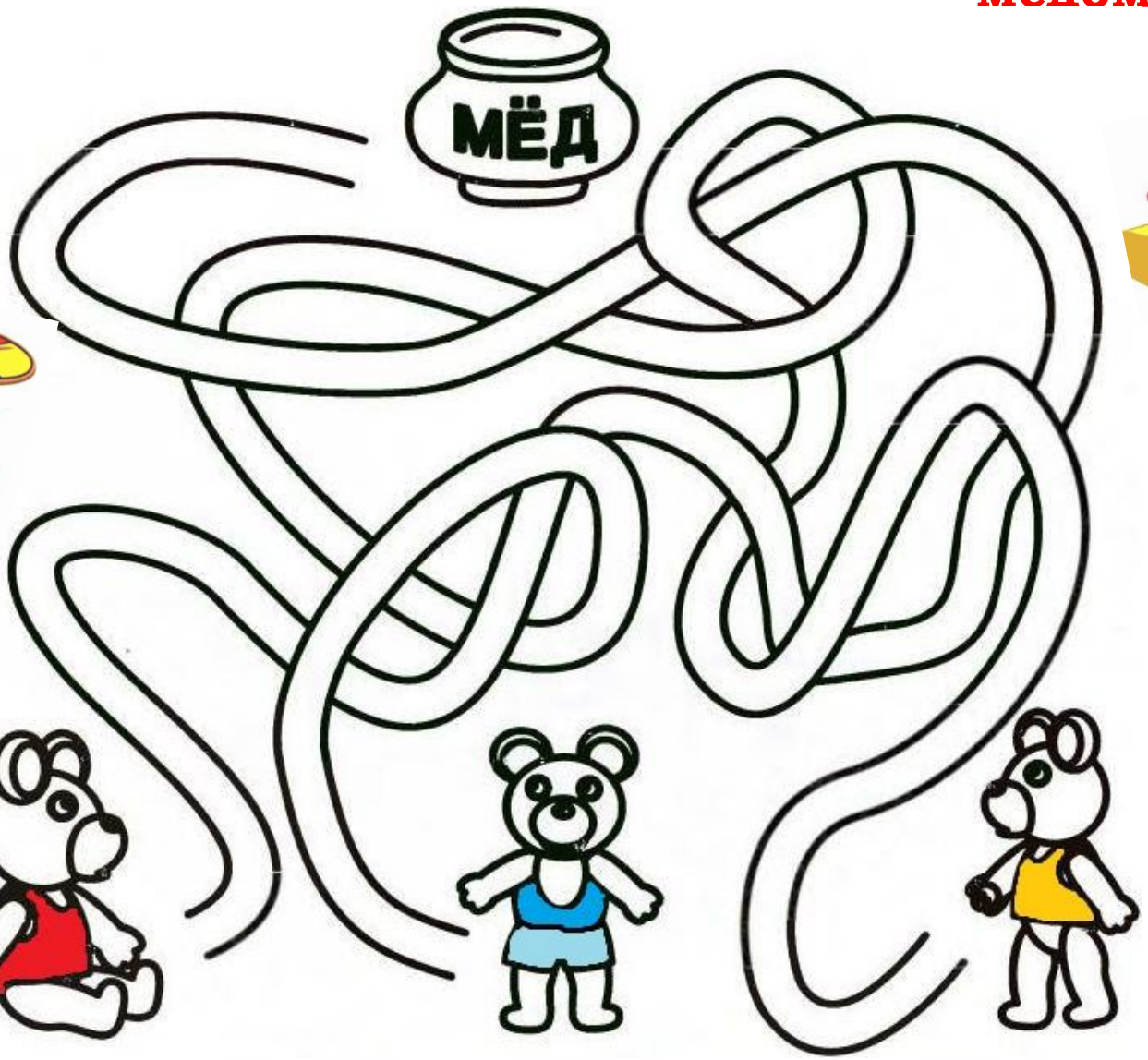

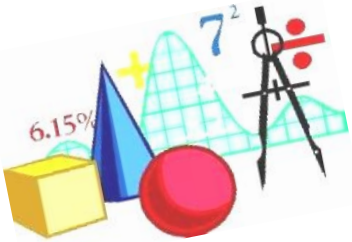

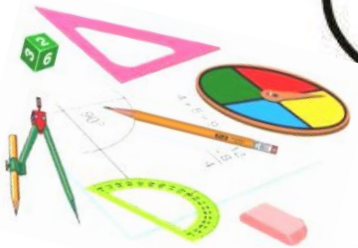

Ответ:

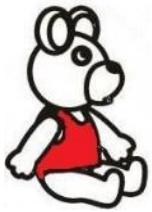

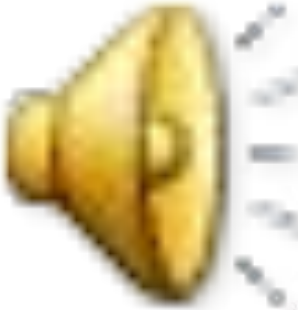

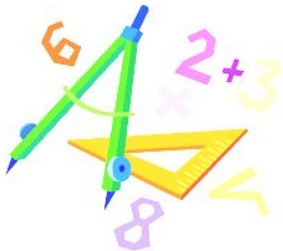

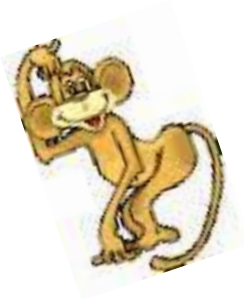

У Маринки целое яблоко, две половинки и четыре четвертинки. Сколько яблок у Маринки?

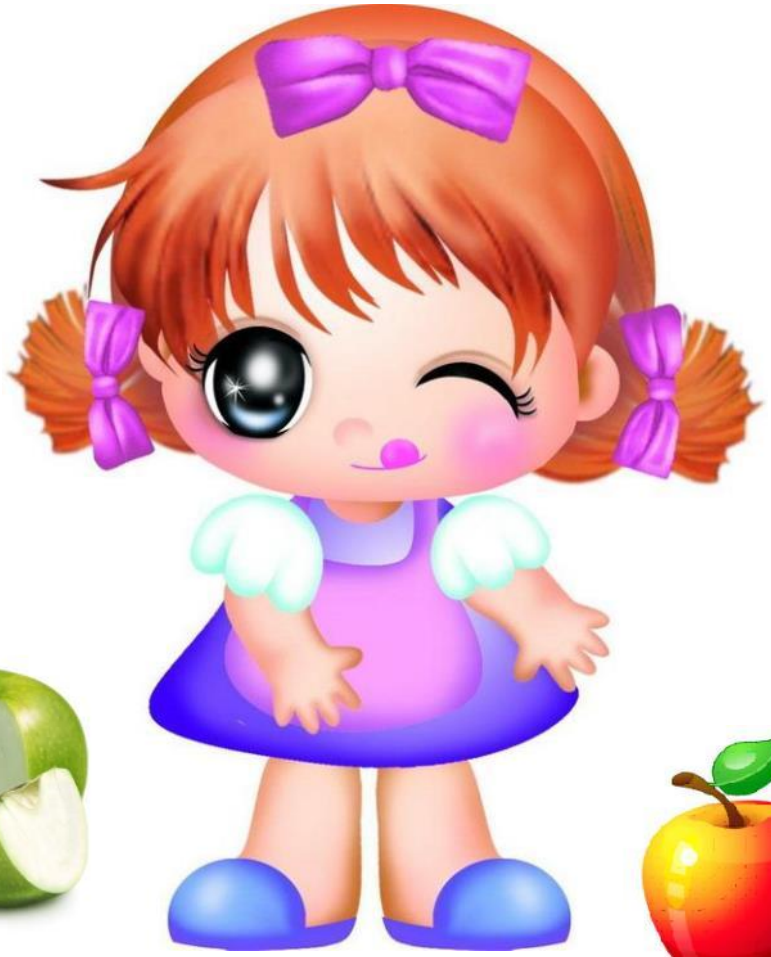

Правильный ответ:

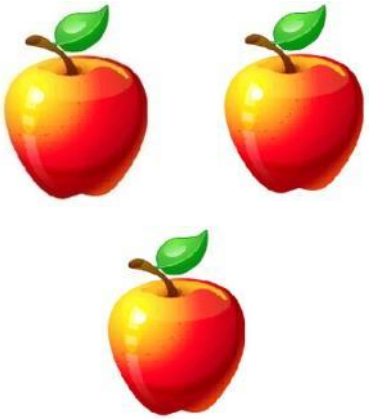

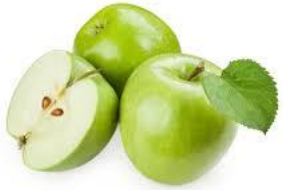

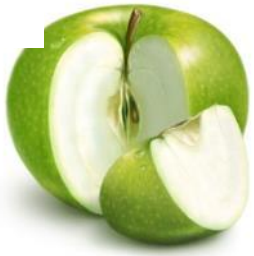

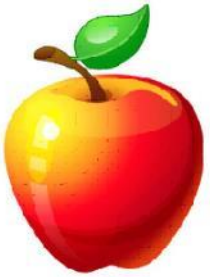

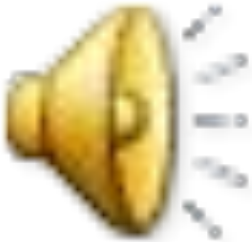

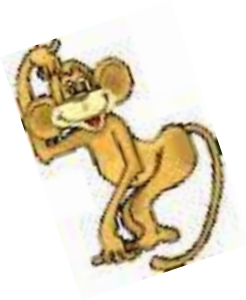

Реши геометрический пример и выбери правильный ответ из предложенных.

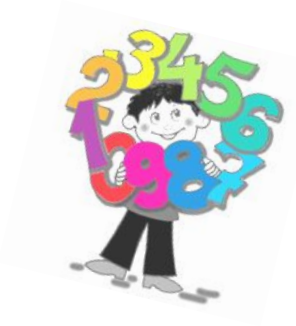

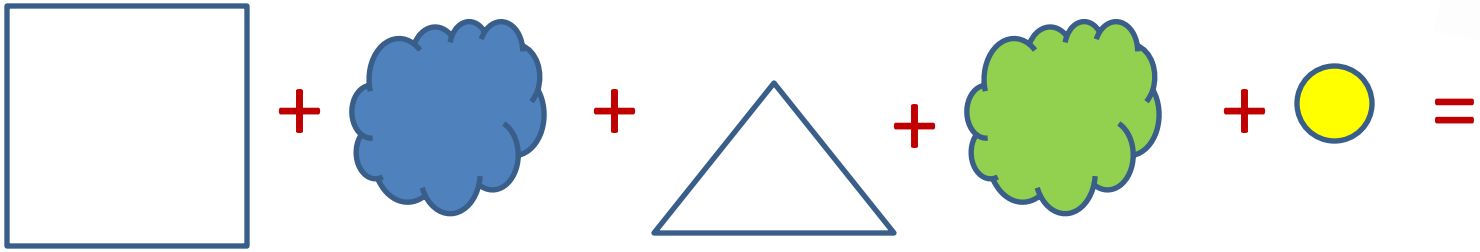

Правильный ответ:

1

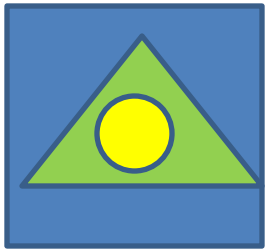

2

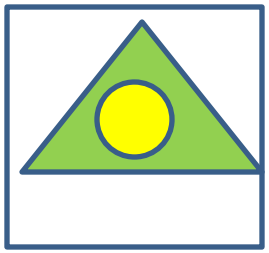

3

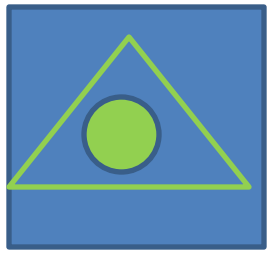

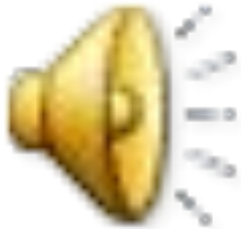

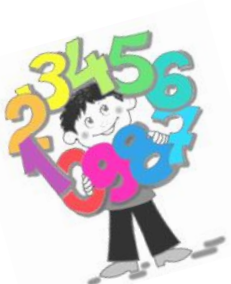

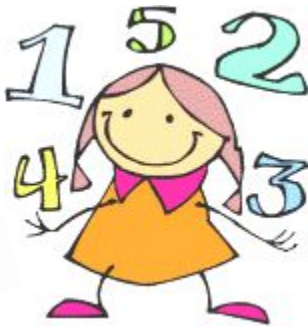

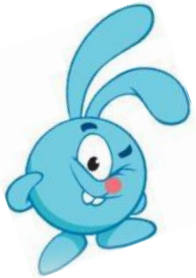

Назовите номер картинки, на которой гриб выше цветка

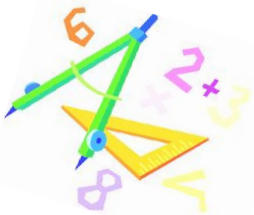

Правильный ответ: **2**

3 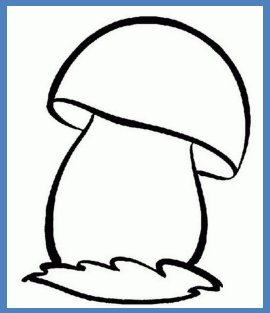 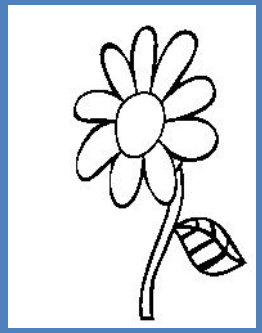	1 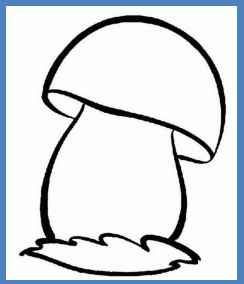 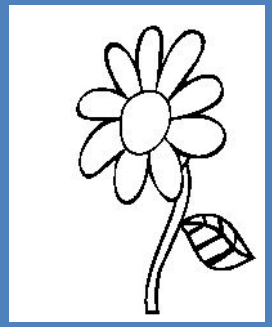
2 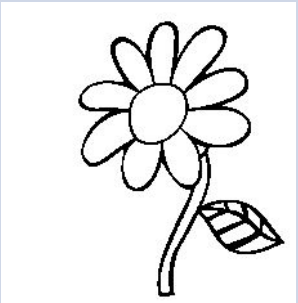 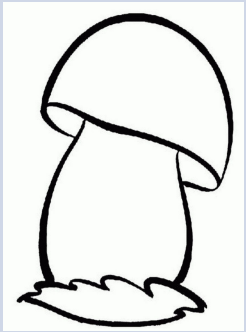	4 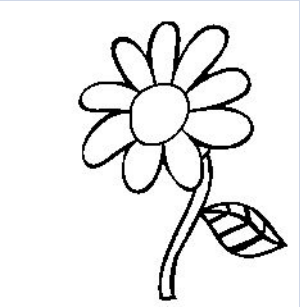 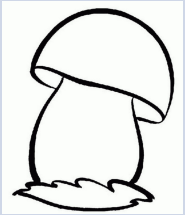

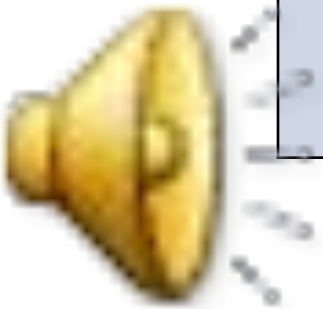

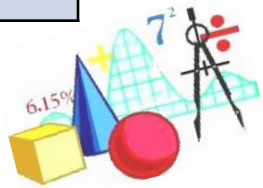

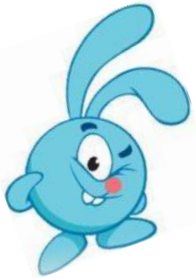

На какой картинке ель ближе к березе?

Правильный ответ: **3**

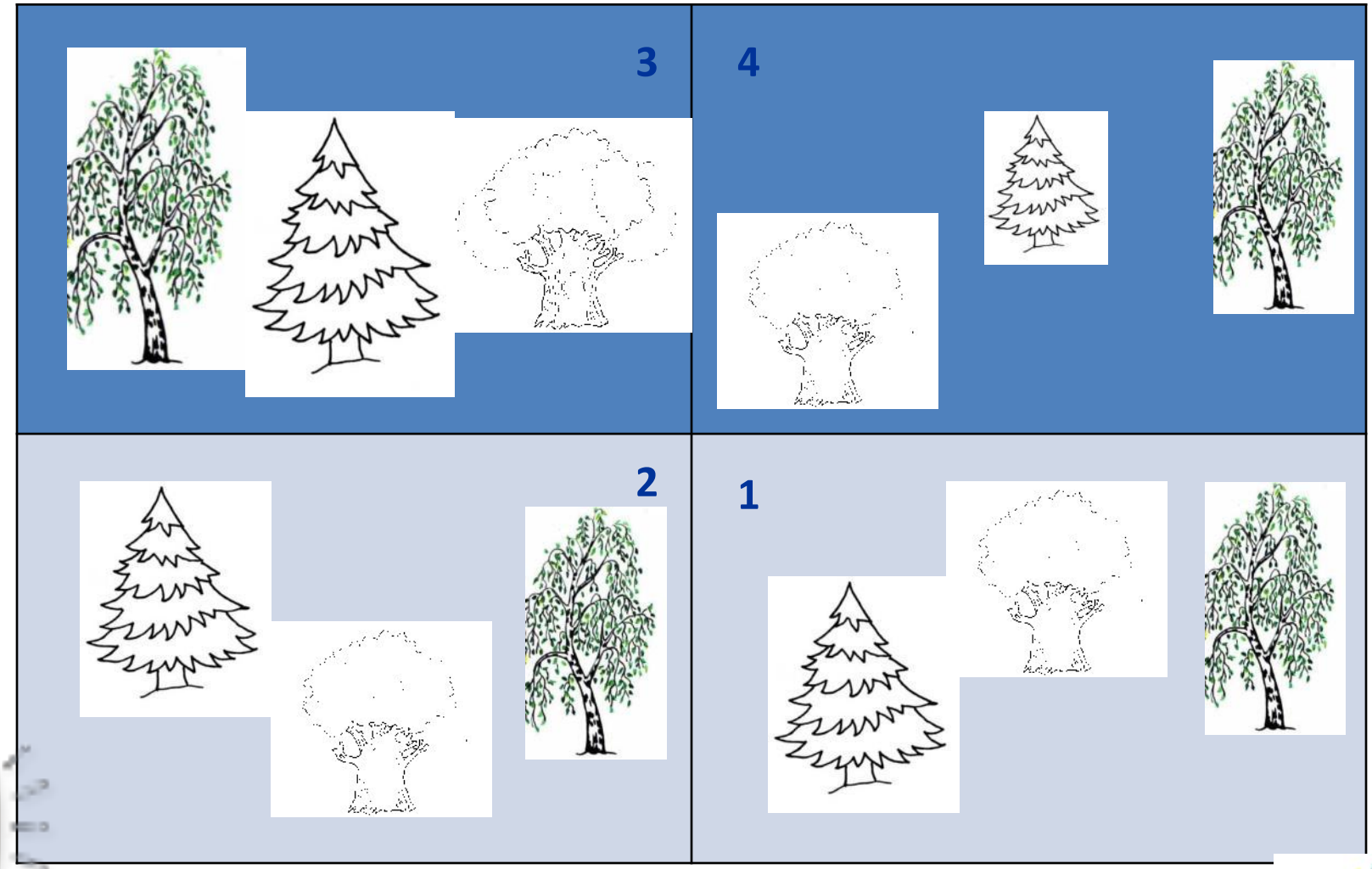

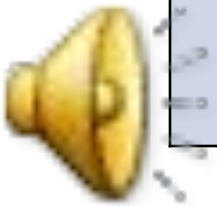

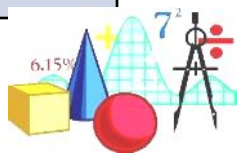

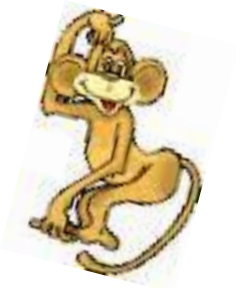

Внимательно рассмотрите картинку. Хватит ли всем детям варежек?

Правильный ответ: **да**

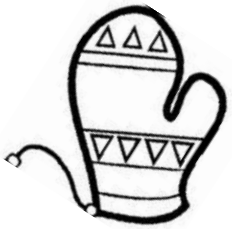

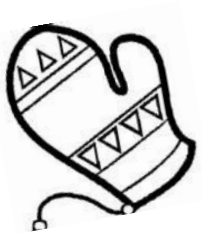

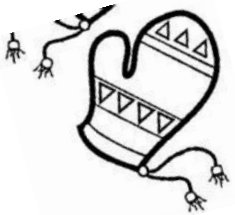

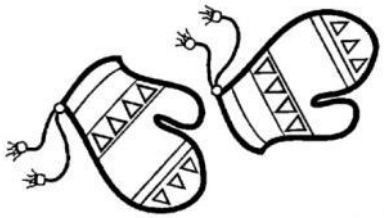

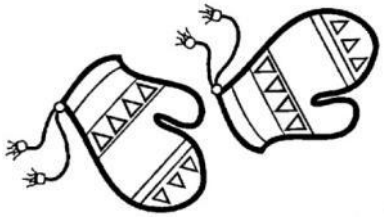

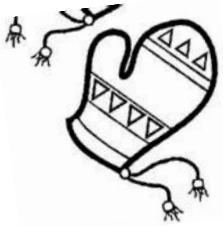

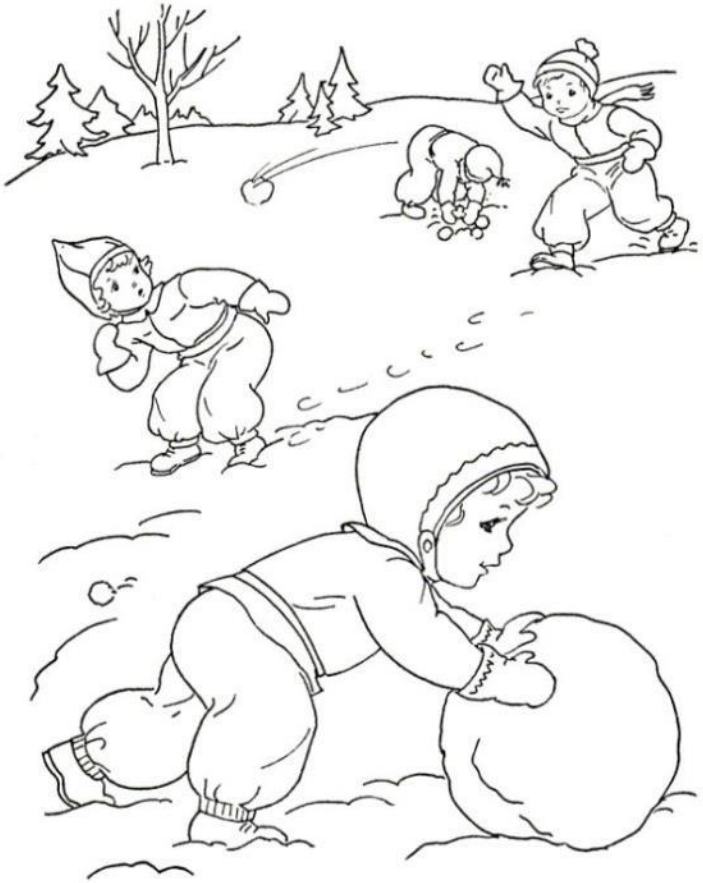

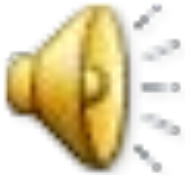

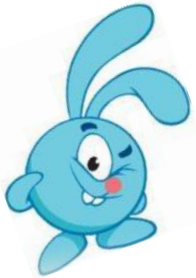

Под каким номерами часы, которые показывают одинаковое время?

Правильный ответ: *4, 5*

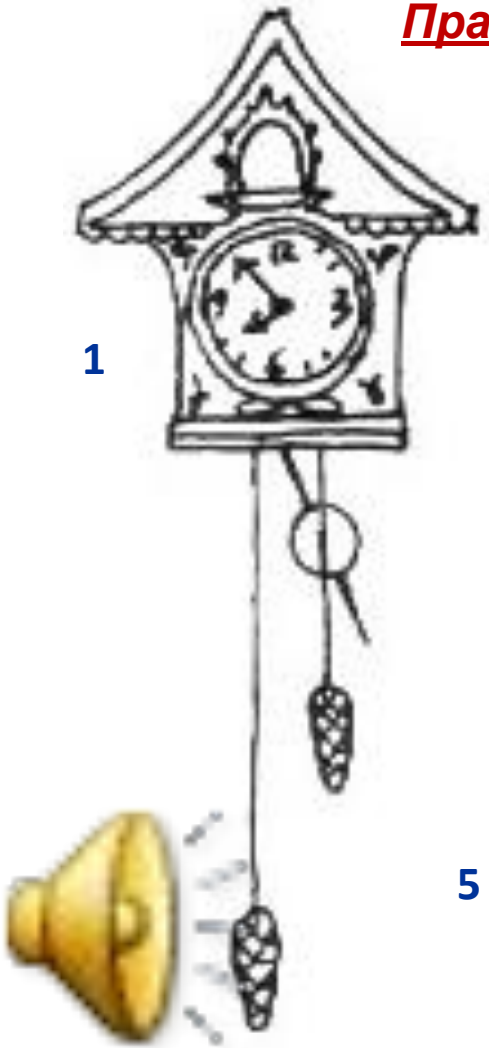

1

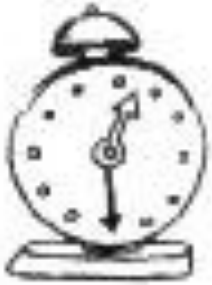

2

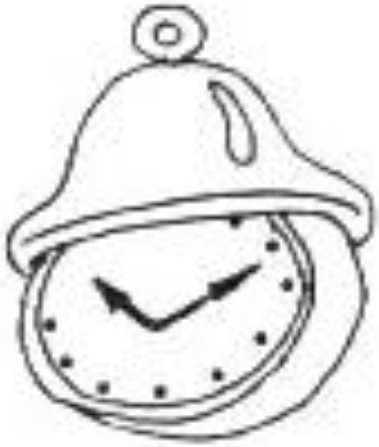

3

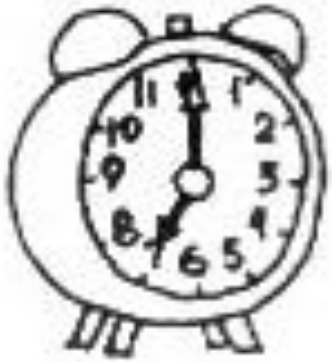

5

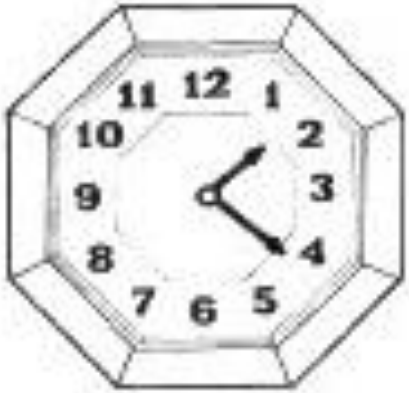

6

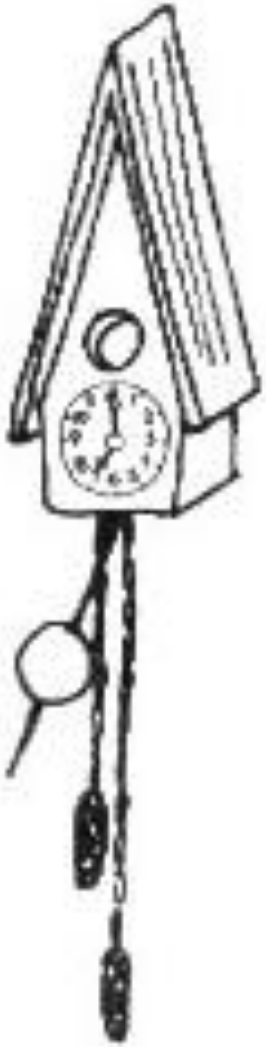

4

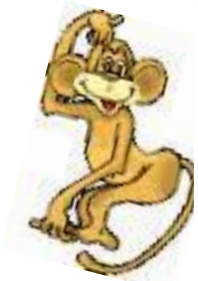

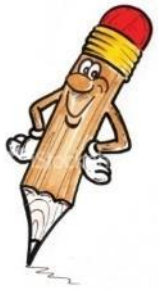

Заполни пустые клетки геометрическими фигурами

Правильный ответ:

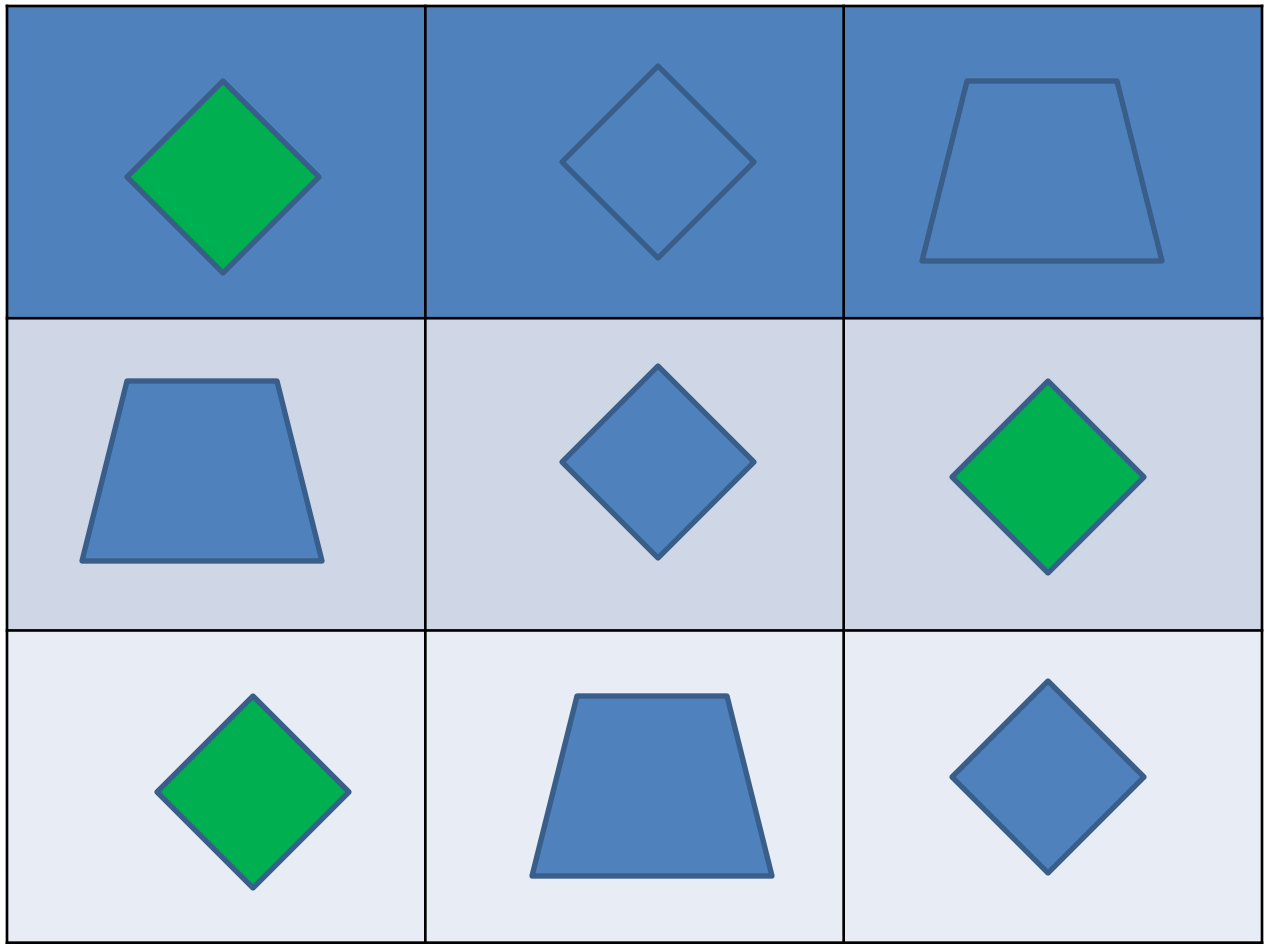

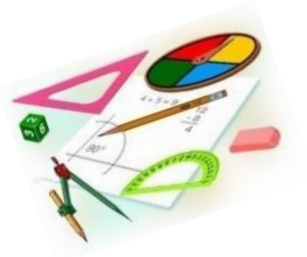

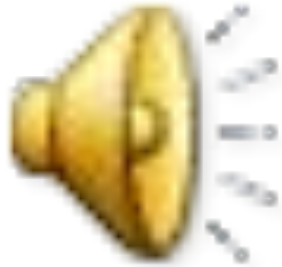

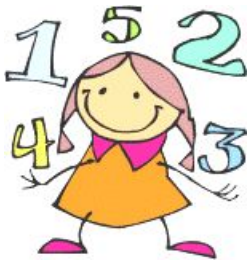

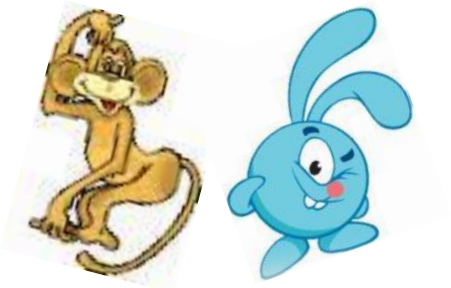

Сколько геометрических фигур спряталось в этой форме?

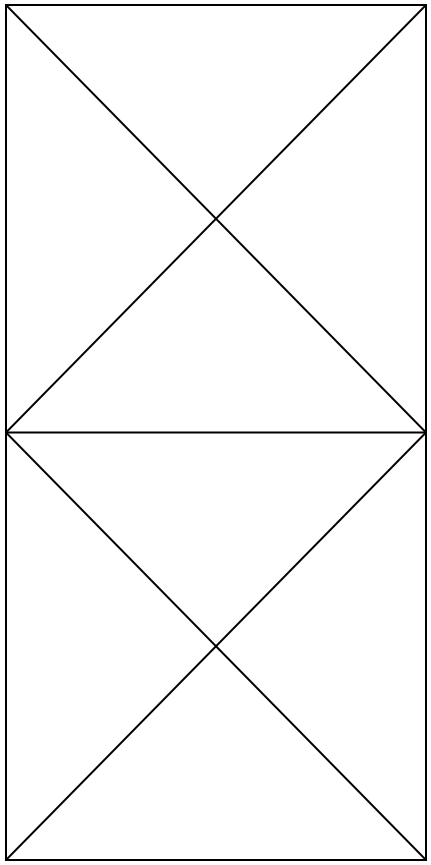

Правильный ответ:

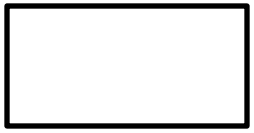

- 1

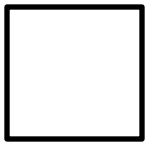

- 2

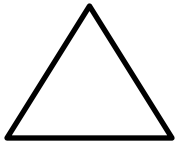

- 8

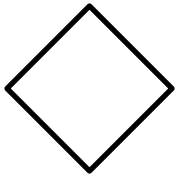

- 1

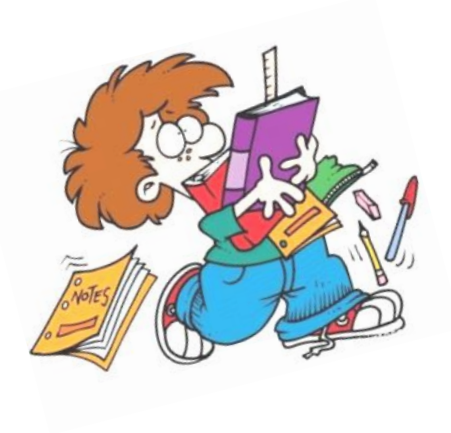

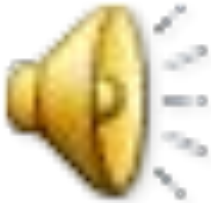

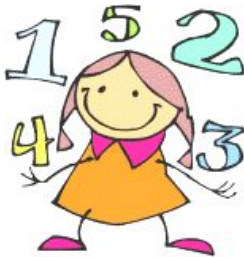

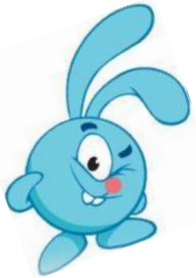

Сколько улиток ползет направо?

Правильный ответ: **6**

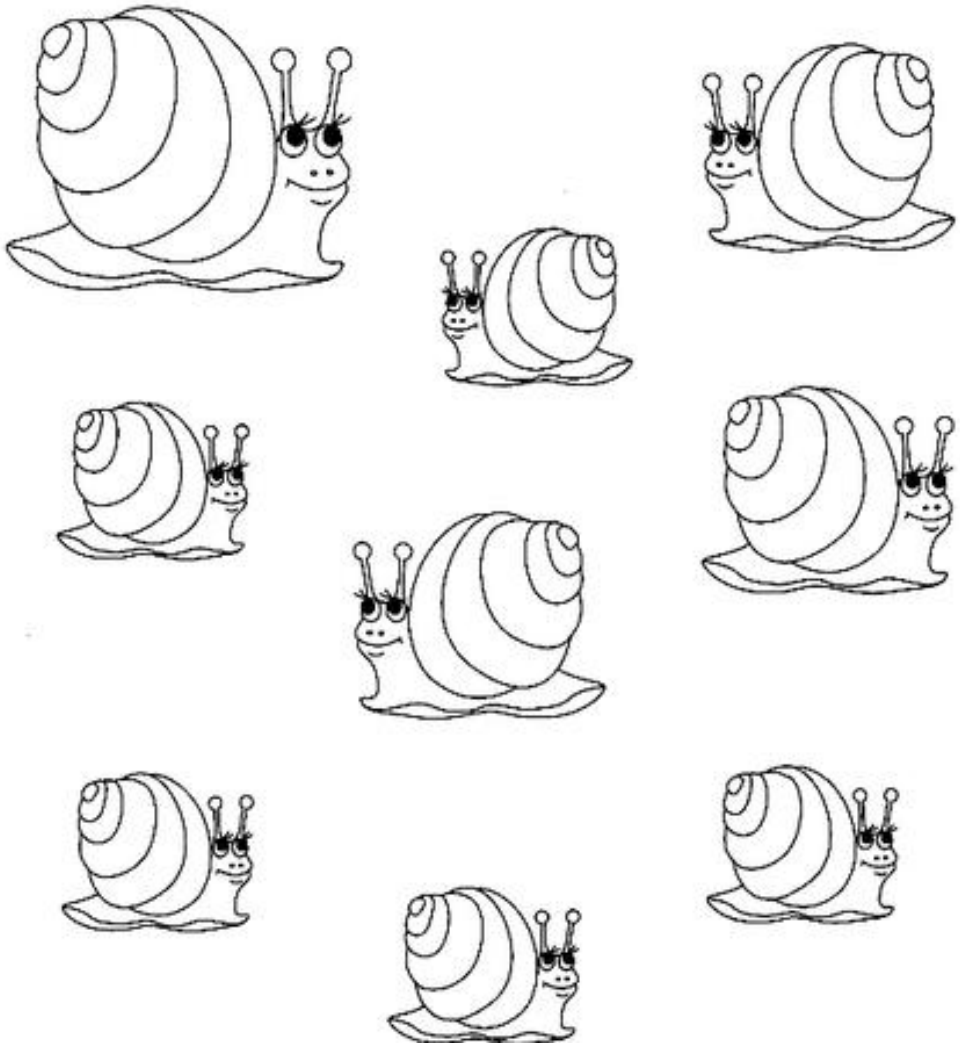

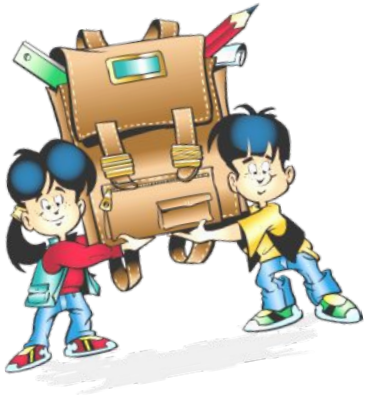

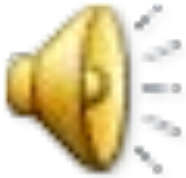

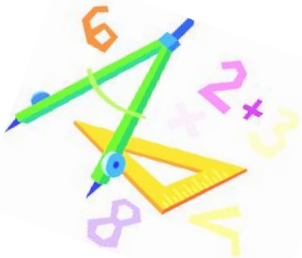

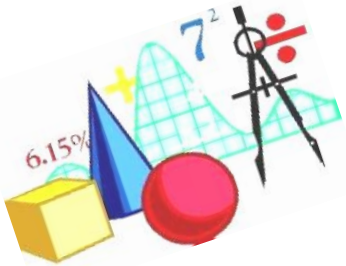

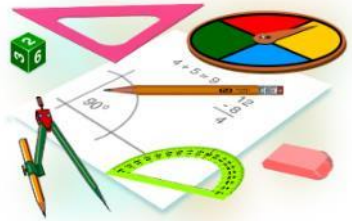

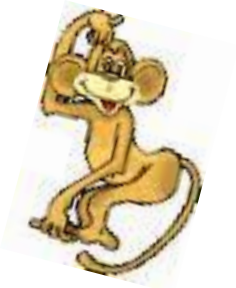

При помощи мерки определи, какая дорожка короче?

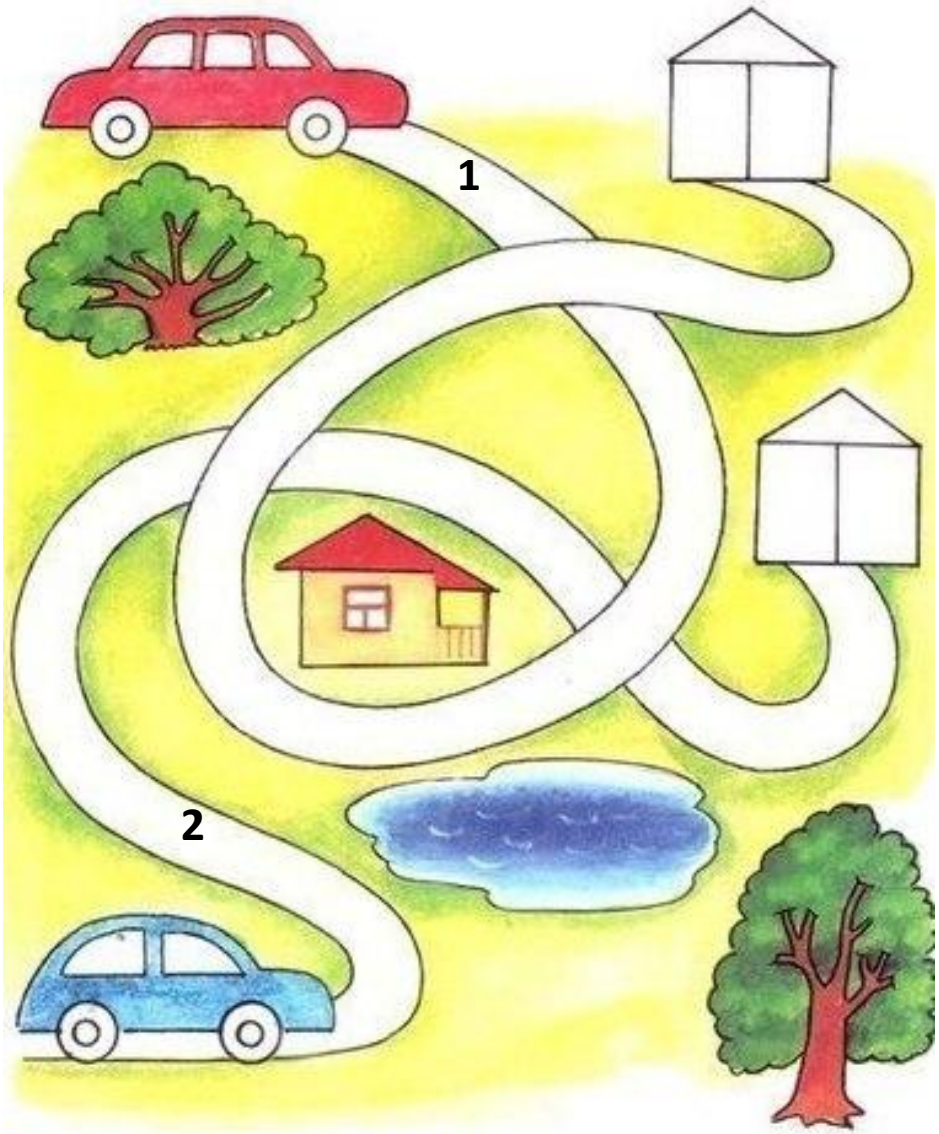

Правильный ответ:
2

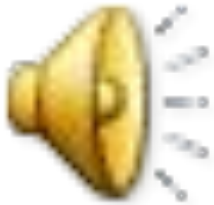

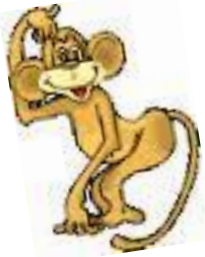

Домик зайца между домиками ежа и белки. Кто живет дальше от белки – еж или заяц?

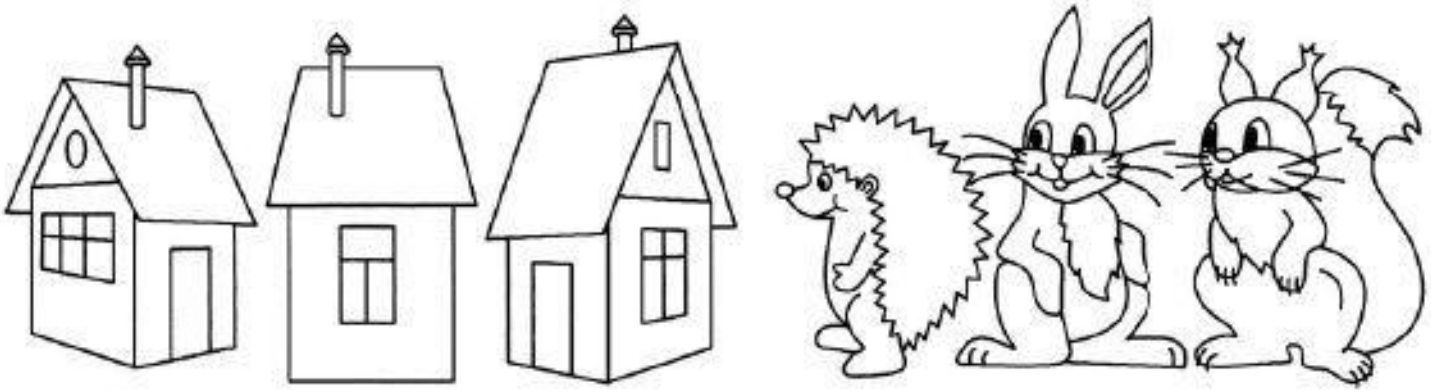

Правильный ответ:

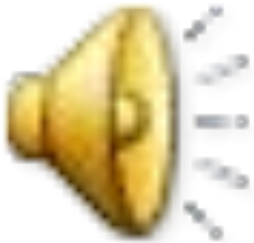

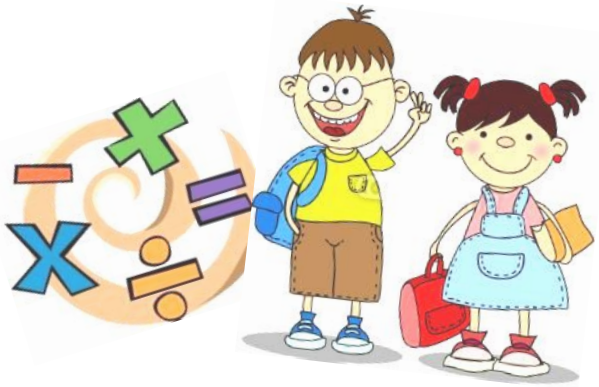

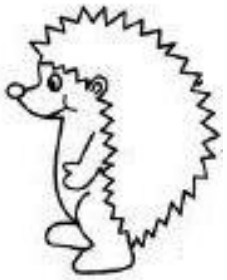

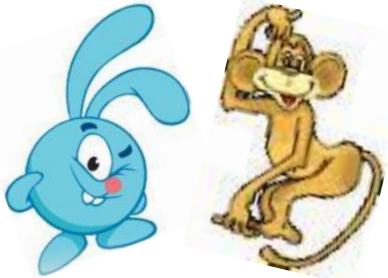

Аня ниже Маши, Маша ниже Лены. Назовите имена девочек на картинке.

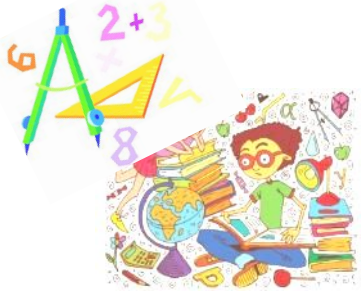

Правильный ответ:

Маша

Лена

Аня

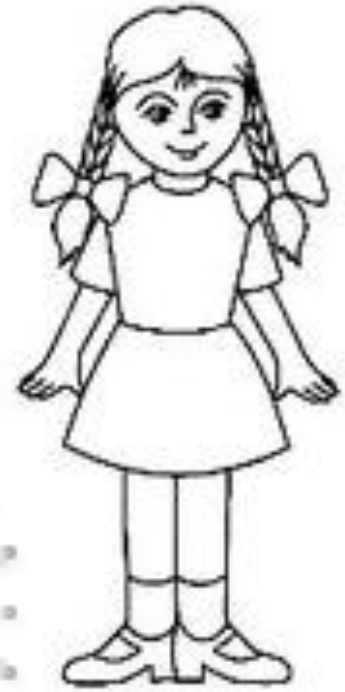

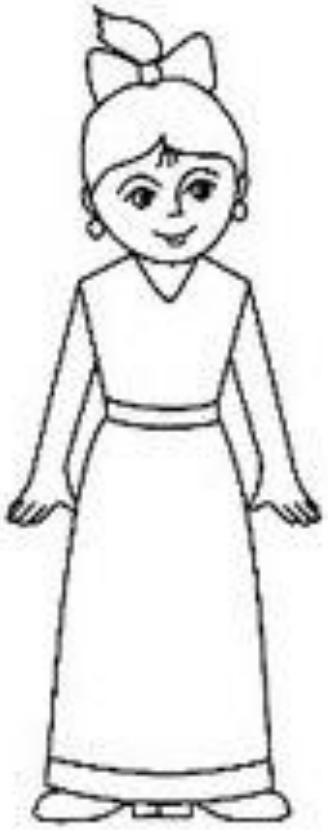

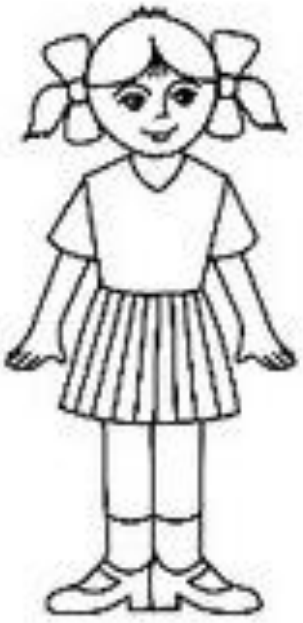

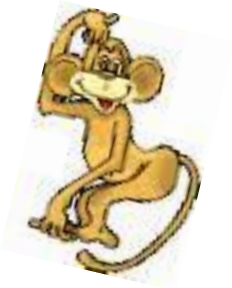

Какой снимок сделан раньше других?

Правильный ответ: В

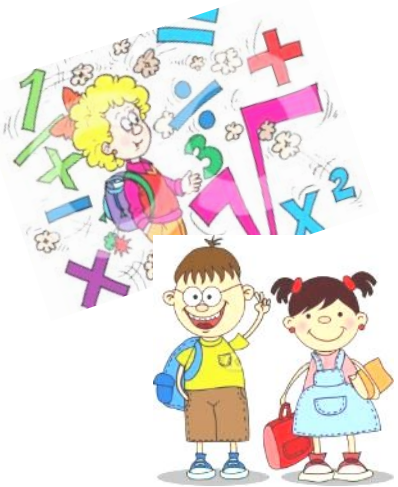

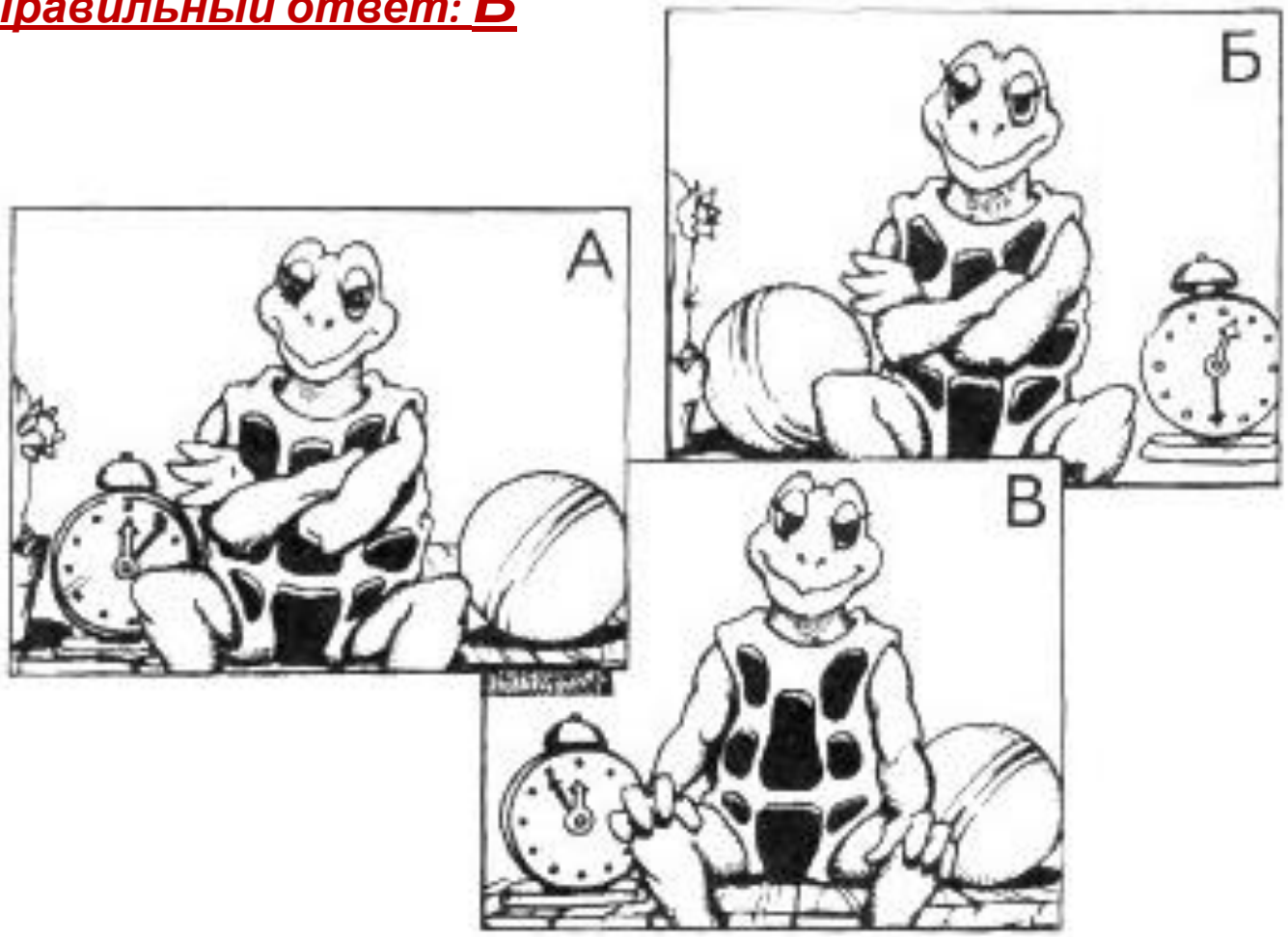

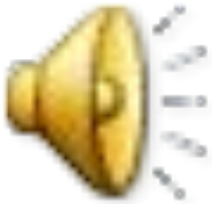

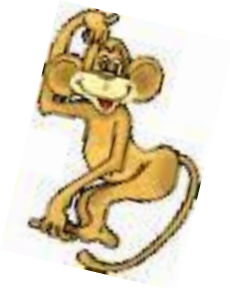

Сколько и каких овощей должно быть в пустой клетке?

Правильный ответ:

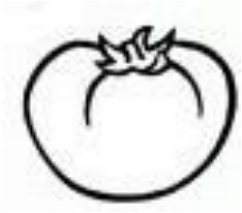

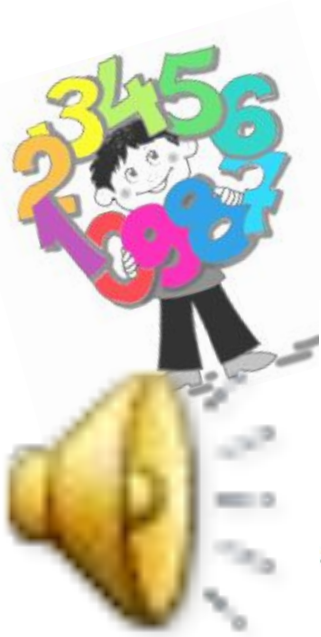

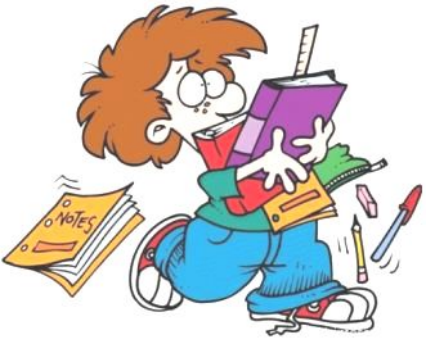

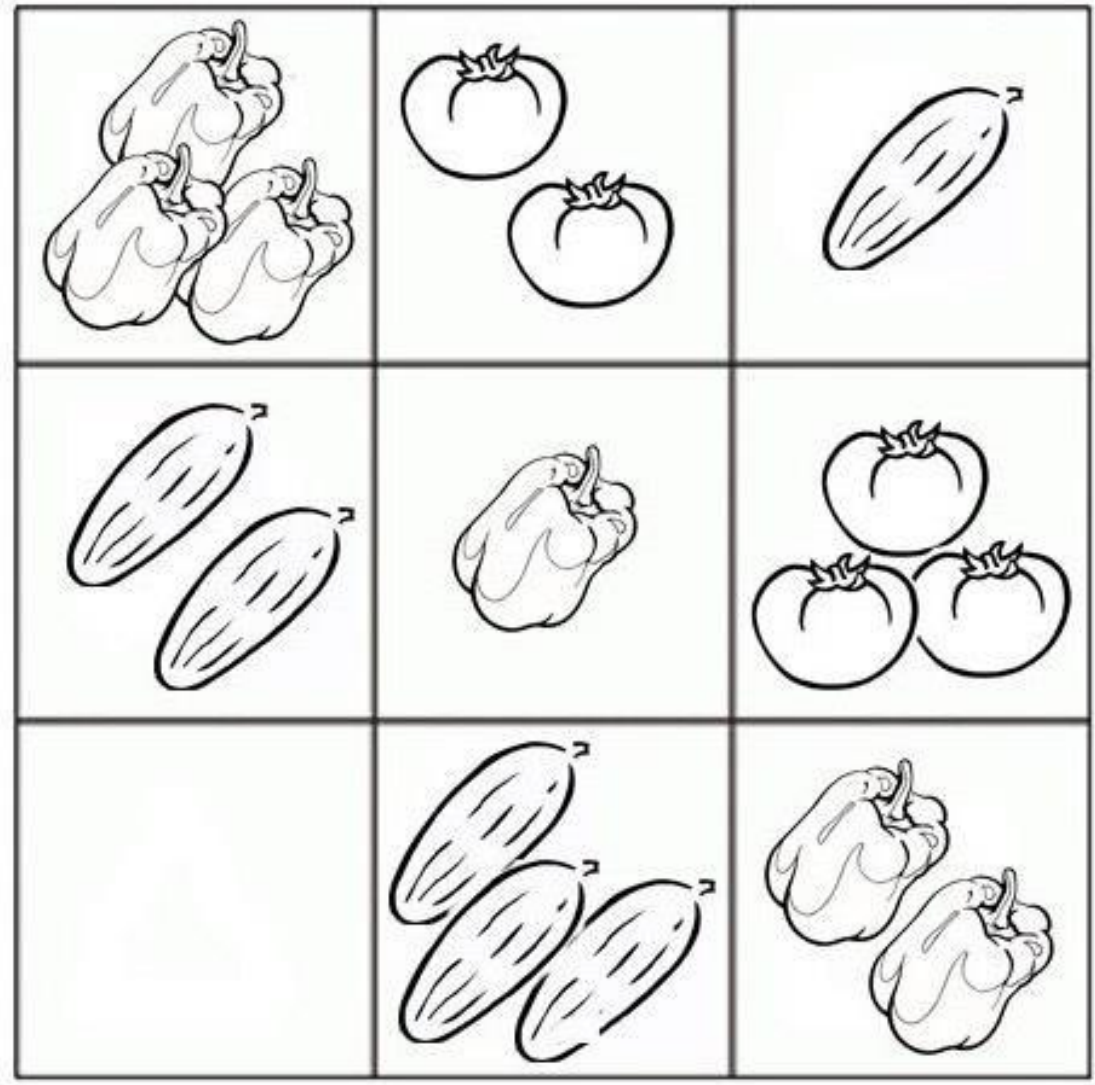

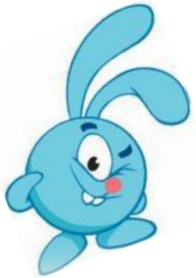

Назовите величину предметов

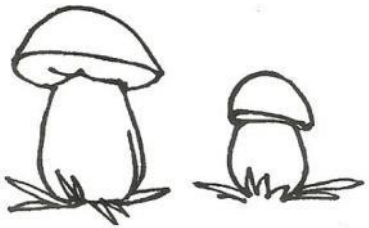

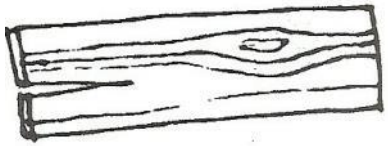

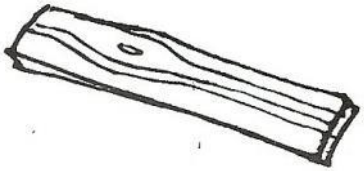

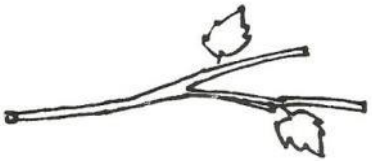

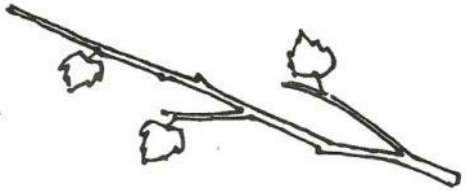

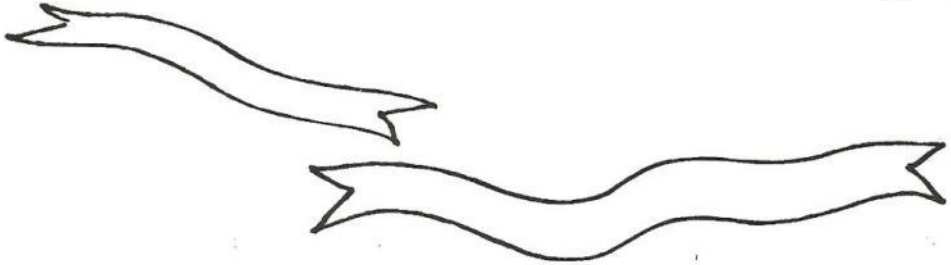

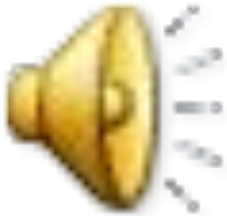

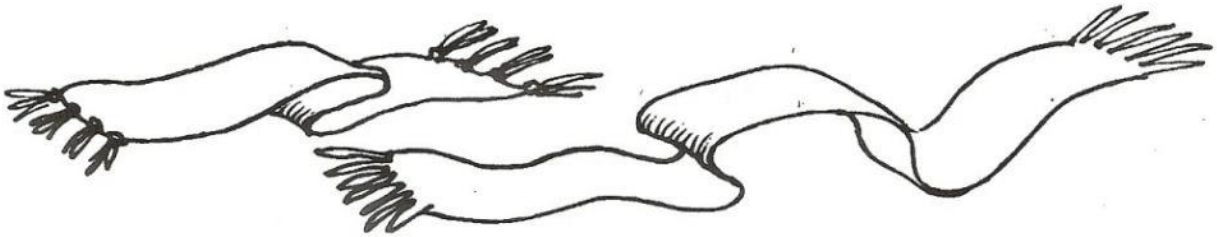

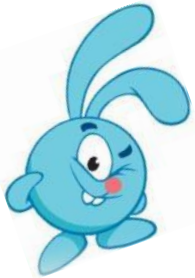

Какое время года изображено на картинках?

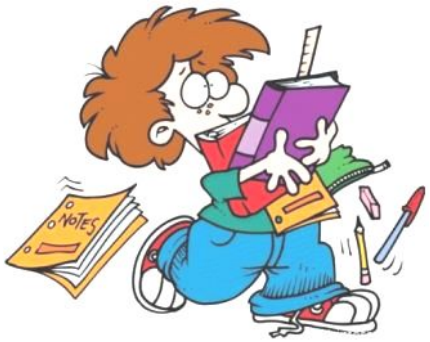

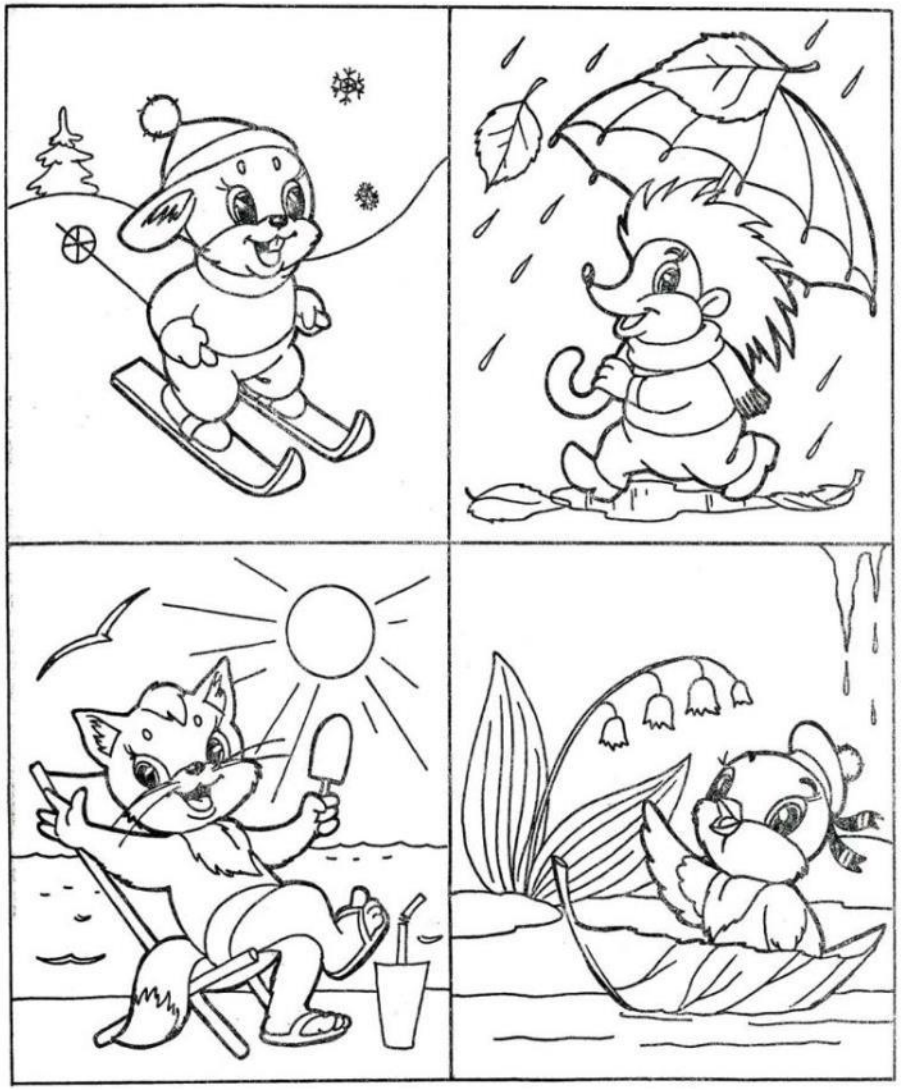

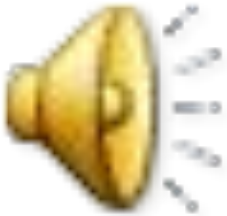

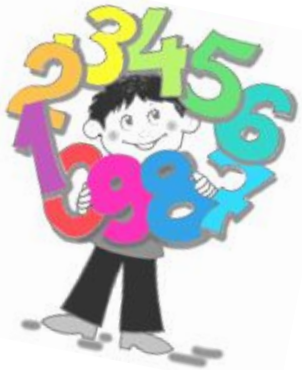

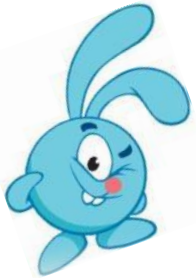

Расставьте картинки по порядку

Правильный ответ:

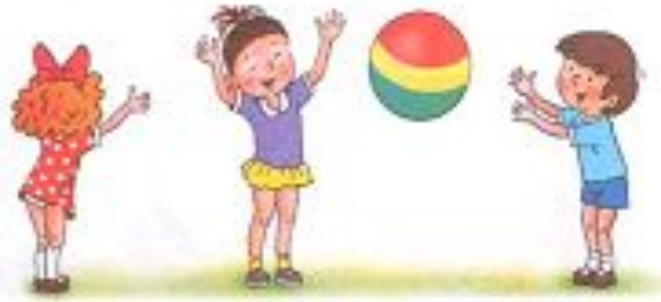

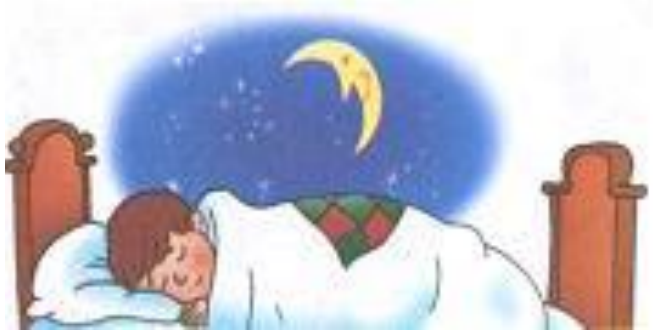

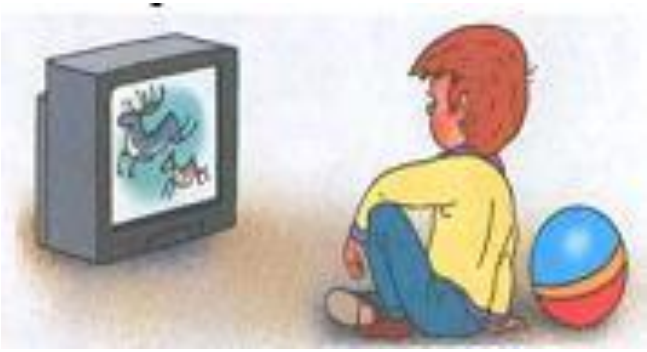

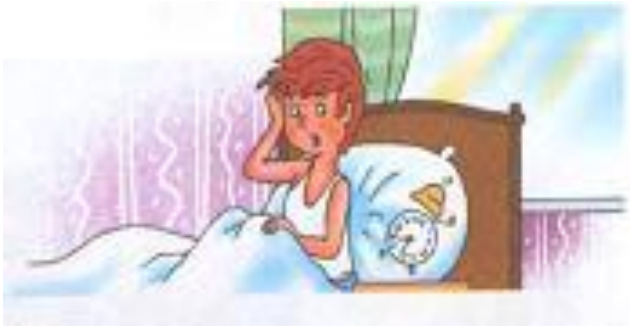

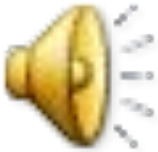

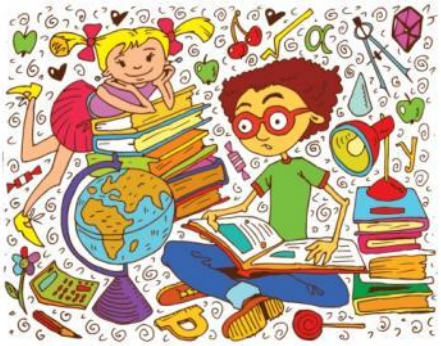
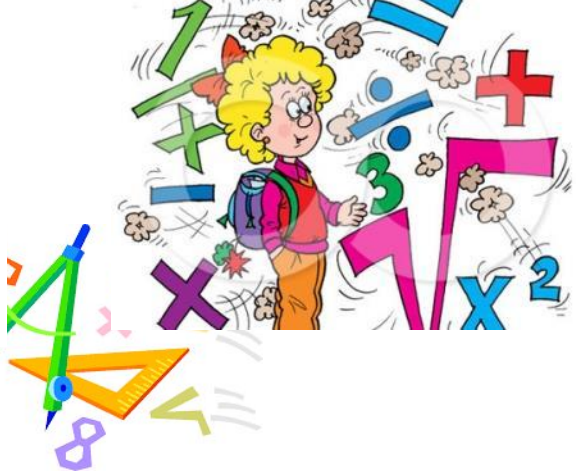
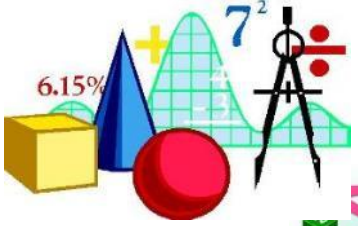

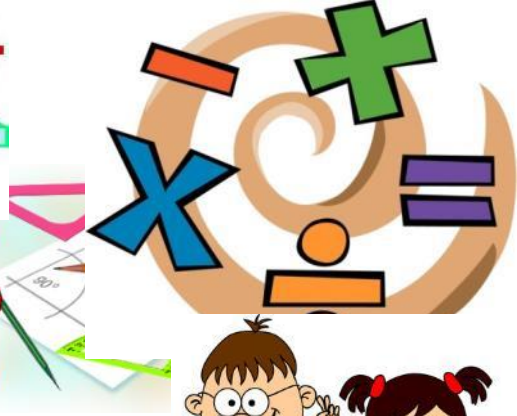
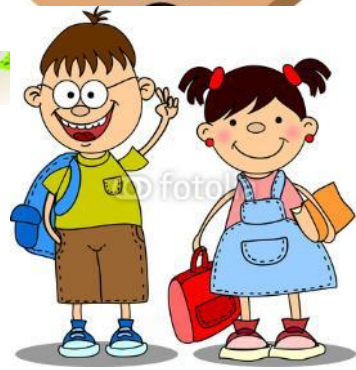

МОЛОДЦЫ!!!

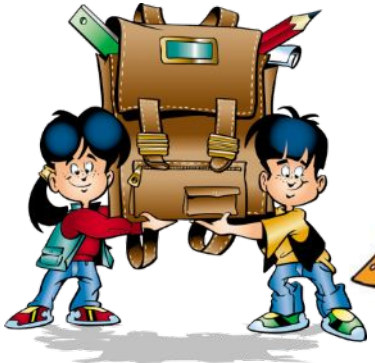
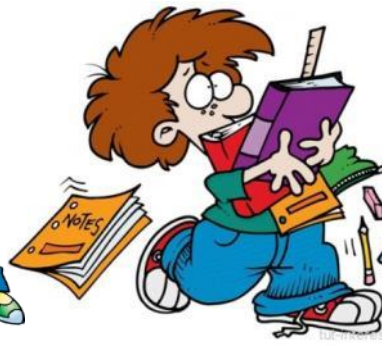

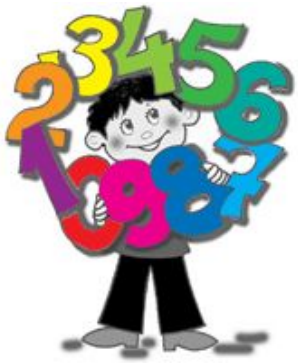
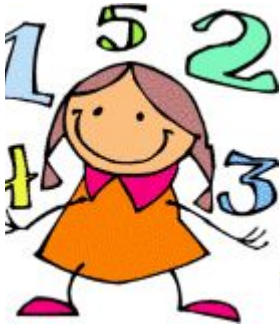
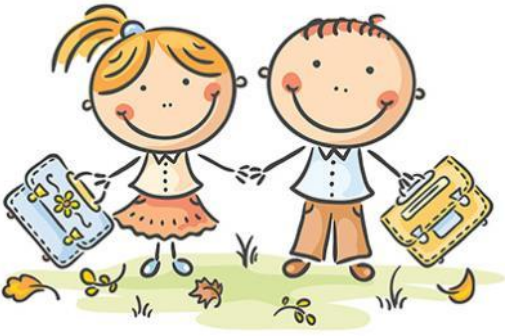