Обыкновенные дроби

Тест с заполнением пропусков

Математика 6 класс

№1.

При замене дроби

$$\frac{133}{24}$$

смешанным числом получается

_____

№2.

Летние каникулы (июнь-август) составляют _____ части календарного високосного года.

№3.

Деление числителя и знаменателя дроби на их общий делитель, отличный от единицы, называют_____

№4.

Если числитель и знаменатель дроби умножить или разделить на одно и то же натуральное число, то_____

№5.

$$\frac{3}{20} = \Rightarrow \%$$

№6.

Равенство дробей

$$\frac{30}{x} = \frac{15}{10}$$

верно при x=_____

№7.

Дробь 0,025, представленная как обыкновенная несократимая дробь, равна_____

№8.

$$\frac{3}{25}$$ *единицы составляют*

сотых единицы.

№9.

Для числа $2\frac{3}{7}$ обратным

числом является число_____

№10.

Если 120% от числа равно 40, то само число равно_____

№11.

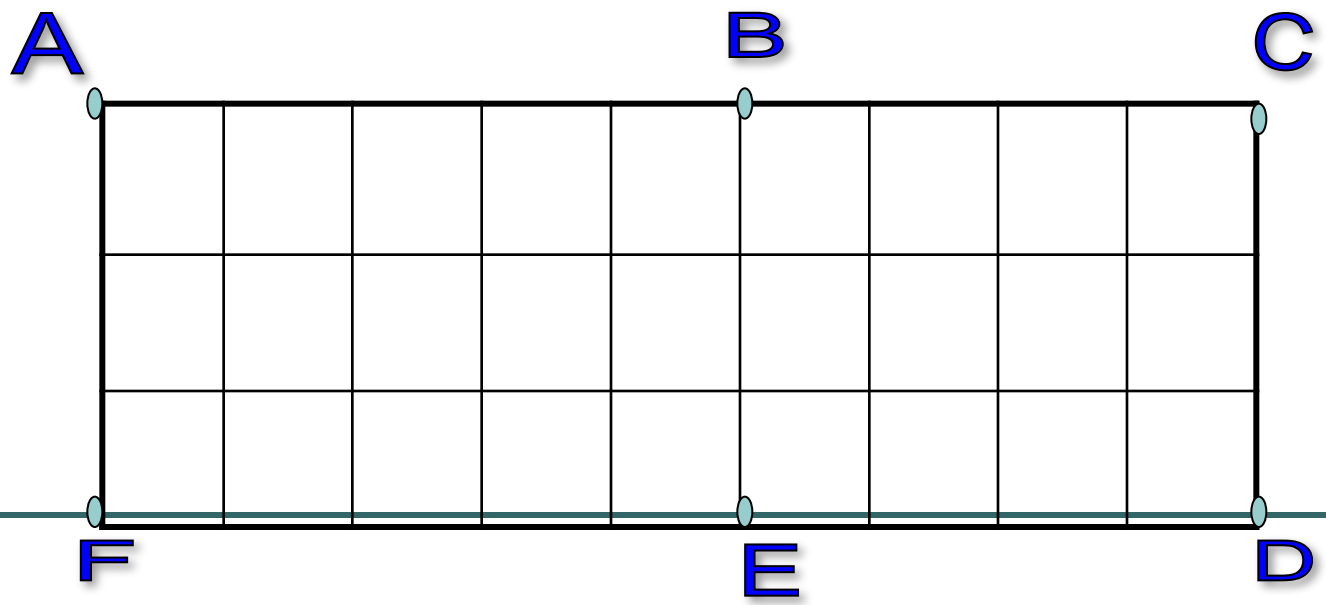

Площадь прямоугольника ABEF составляет от площади прямоугольника BCDE _____ часть.

ПРОВЕРИМ !

- №1
- №2
- №3
- №4
- №5
- №6
- №7

№8

№9

№10

№11

№1.

При замене дроби

Ответ:

смешанным числом получается

_____

№2.

Летние каникулы (июнь-август) составляют _____ части календарного високосного года.

ОТВЕТ:

№3.

Деление числителя и знаменателя дроби на их общий делитель, отличный от единицы, называют_____

ОТВЕТ: ***сокращением дроби***

№4.

Если числитель и знаменатель дроби умножить или разделить на одно и то же натуральное число, то_____

ОТВЕТ: *получится равная ей дробь*

№5.

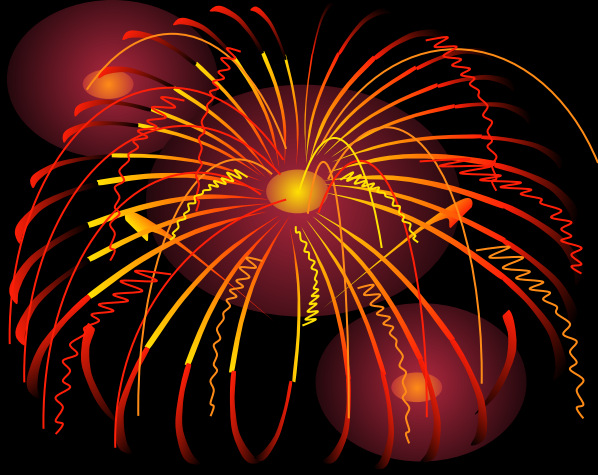

Ответ:

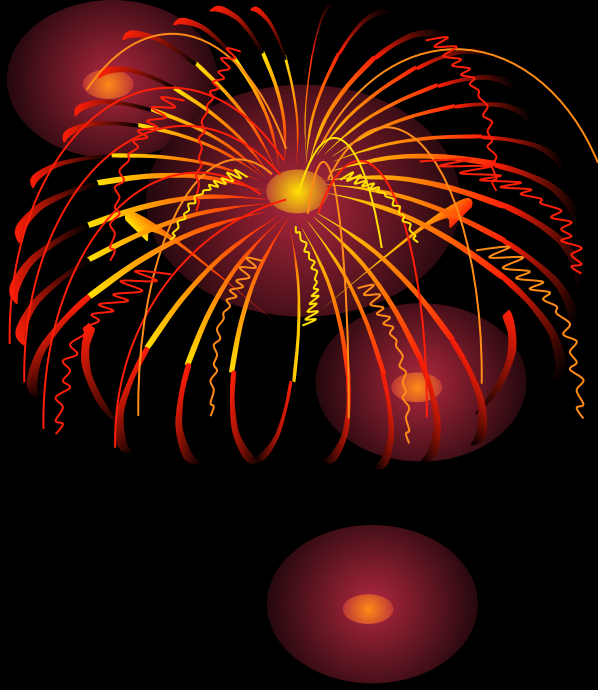

№6.

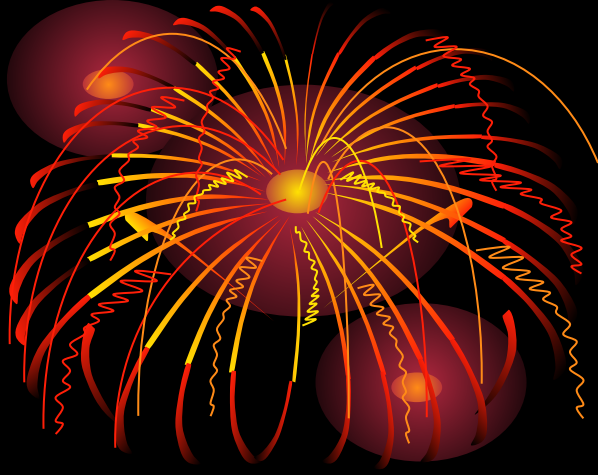

Равенство дробей

Ответ:

верно при x=_____

№7.

Дробь 0,025, представленная как обыкновенная несократимая дробь, равна_____

Ответ:

№8.

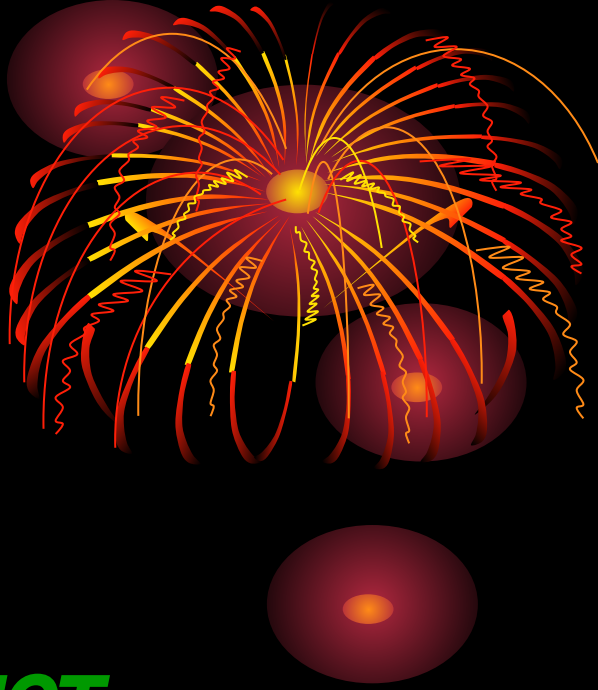

единицы составляют

_____ сотых единицы.

Ответ:

№9.

Для числа обратным

числом является число_____

Ответ:

№10.

Если 120% от числа равно 40, то само число равно_____

Ответ:

№11.

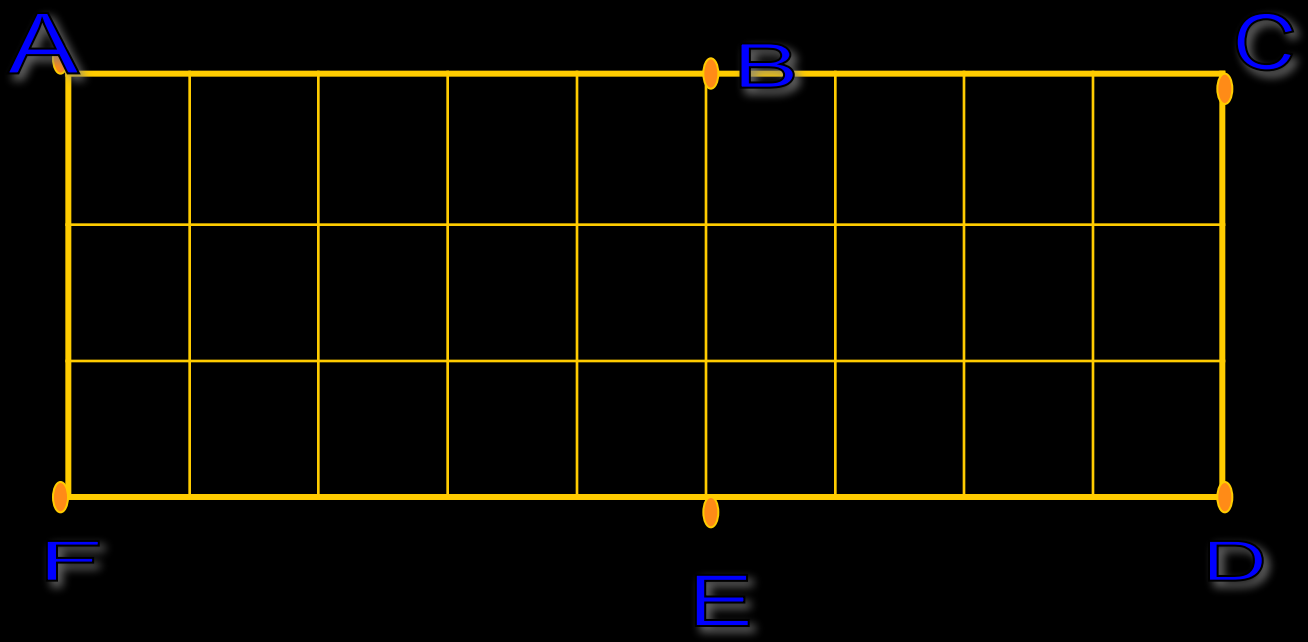

Площадь прямоугольника ABEF составляет от площади прямоугольника BCDE _____ часть.

Ответ:

Самооценка

№	1	2	3	4	5	6	7	8	9	10	11
Баллы	1	1	1	1	1	1	1	1	1	2	2

Шкала балловой оценки:

7-9 баллов – «удовлетворительно»

10-12 баллов – «хорошо»

13 баллов – «отлично»