Число 3 Цифра 3

Разминка

- Назови третий день недели.

среда

- Назови самый короткий месяц в году.

февраль

- Сколько всего месяцев в году?

12

- Назови 5 любых городов.

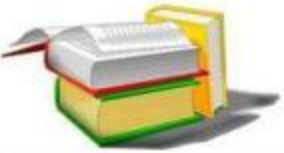

- Какой день недели был вчера?

четверг

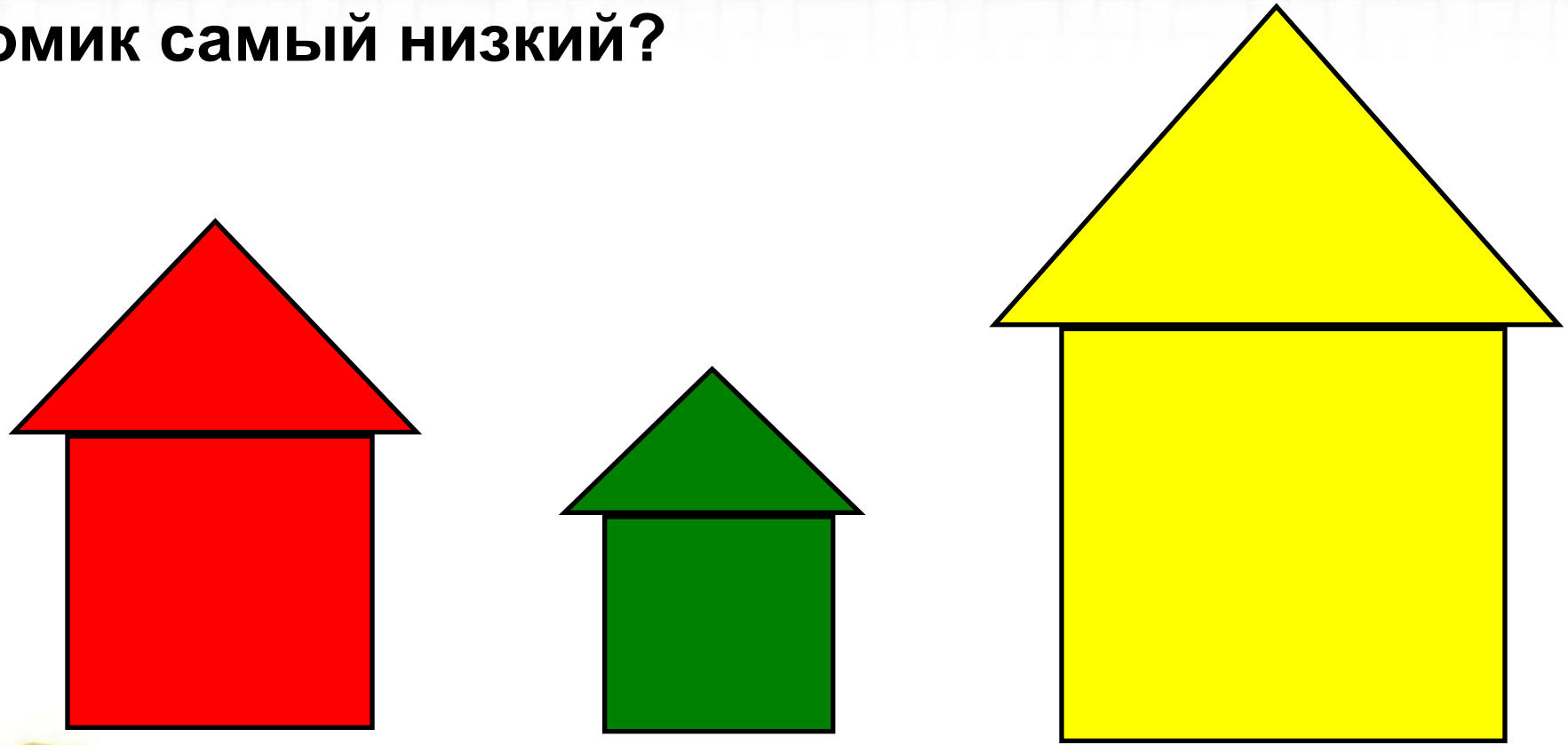

- Красный домик выше зелёного, но ниже жёлтого. Какой домик самый высокий? Какой домик самый низкий?

В туесочке есть грибы,
Посчитать их помоги.
Мухомор красный – гриб опасный,
Лисичка – рыжая косичка,
Волнушка – розовое ушко,
Сморчок – бородатый старичок,
Ну, а это – белый, ешь его смело.

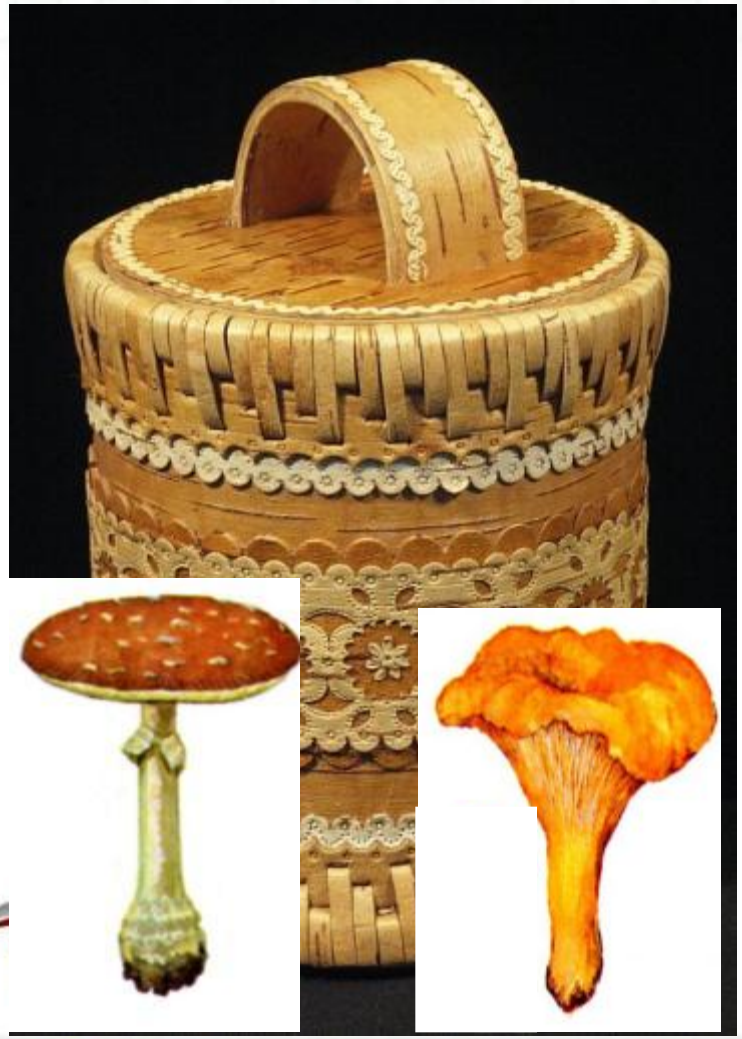

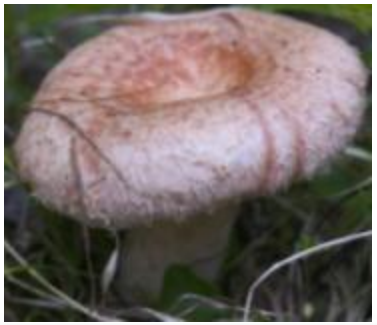

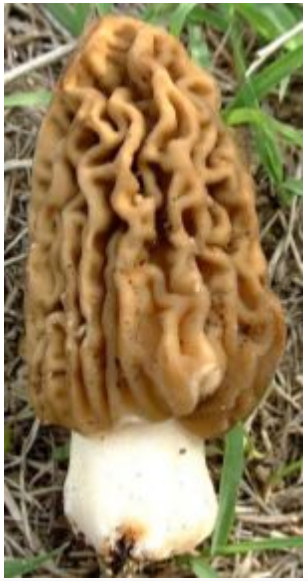

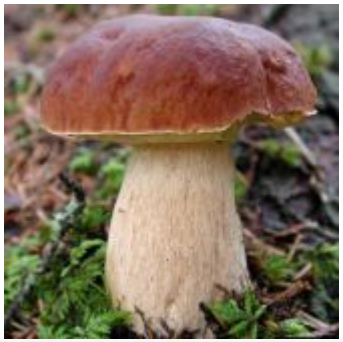

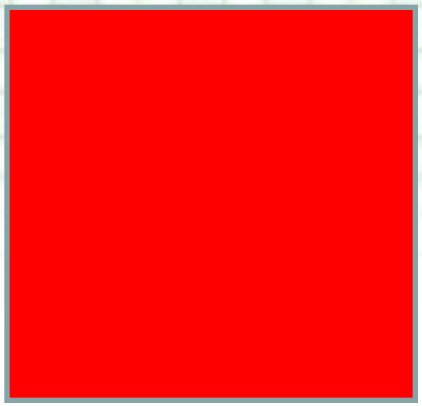

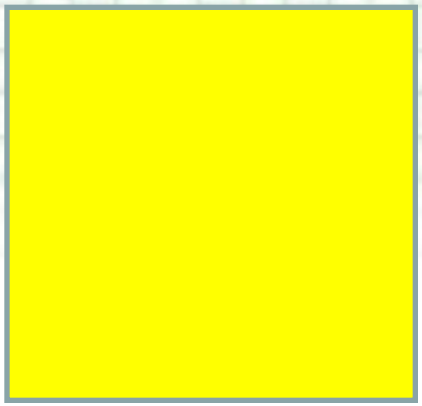

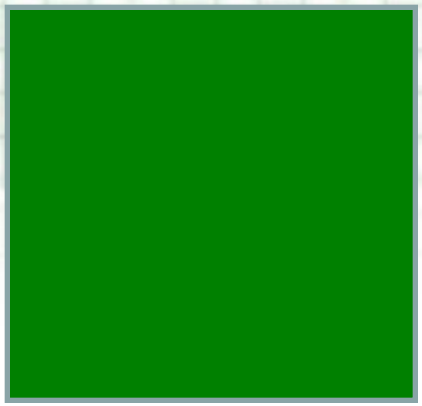

1 2 3

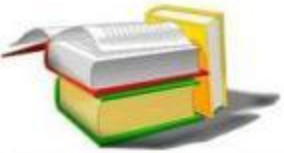

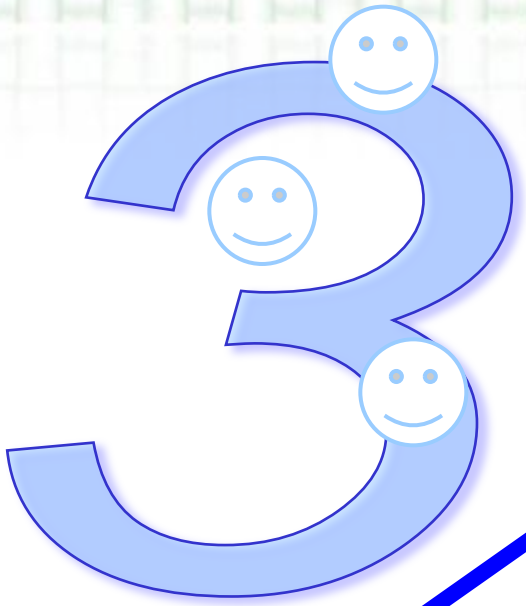

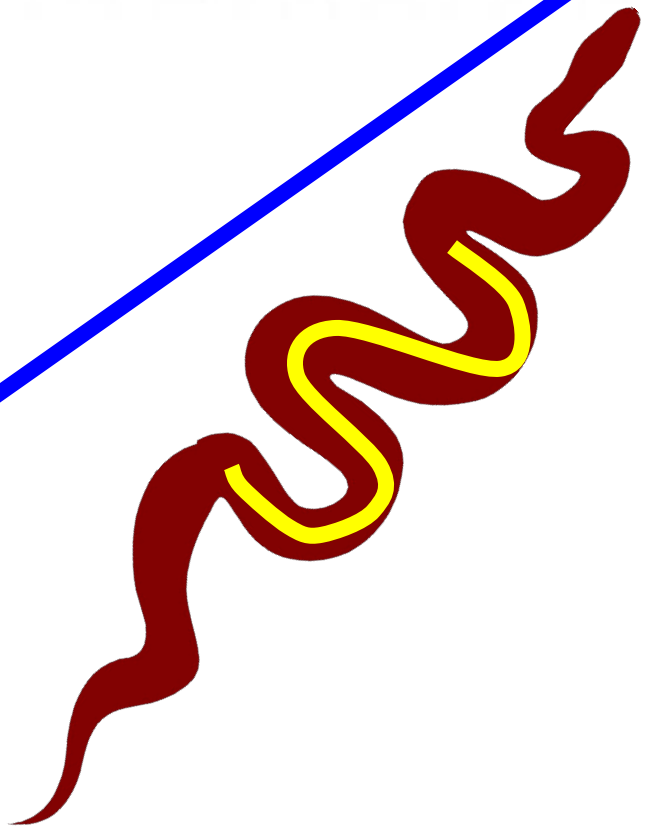

Цифра **Три**, гибкая, как змея.
А еще Три - брат близнец букве З

3

т
р
и

Тройке рады редко:
Так себе отметка.

1+2=4	5+3=8
2+6=8	4+6=11
3+2=5	
7+3=9	*3*
2+8=10	

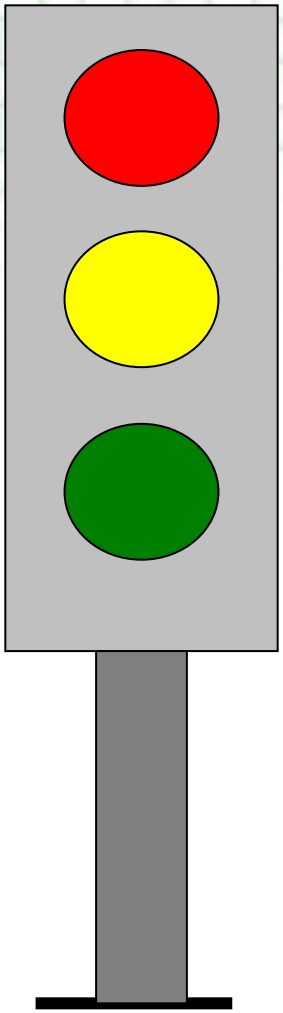

Такие **тре**угольники
Нарисовали школьники!

3

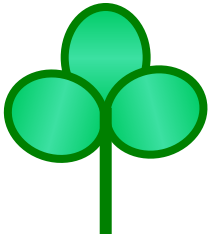

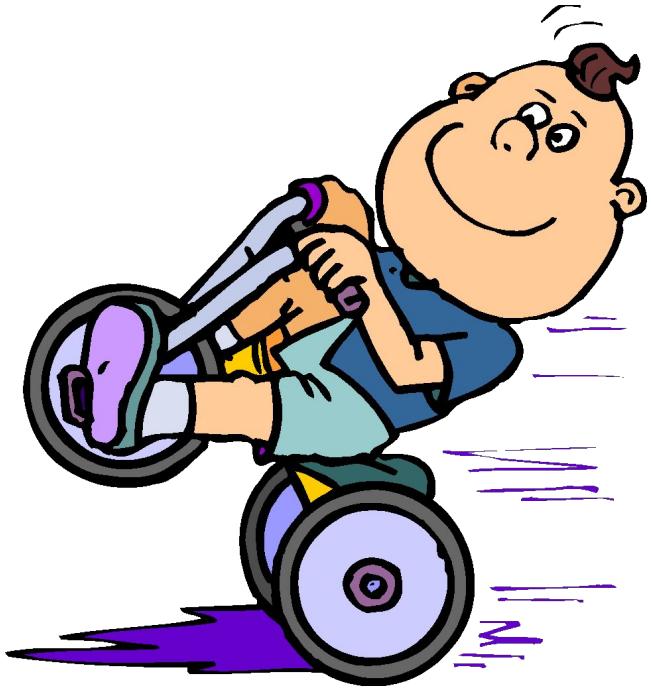

Три колеса на детском велосипеде.
Три света у светофора.

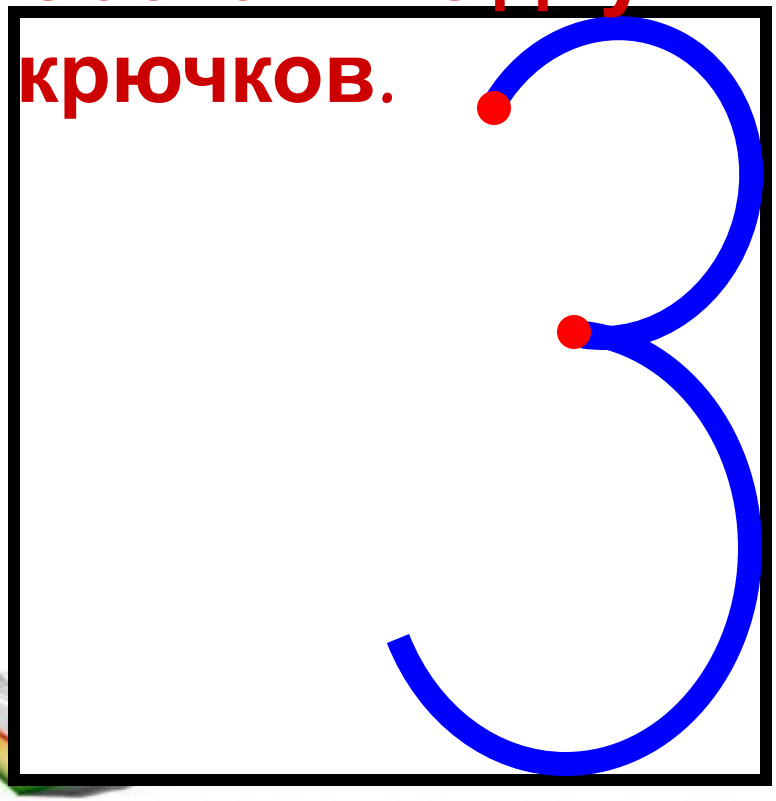

У клевера три листика.

А вот это посмотри,
Выступает цифра три.

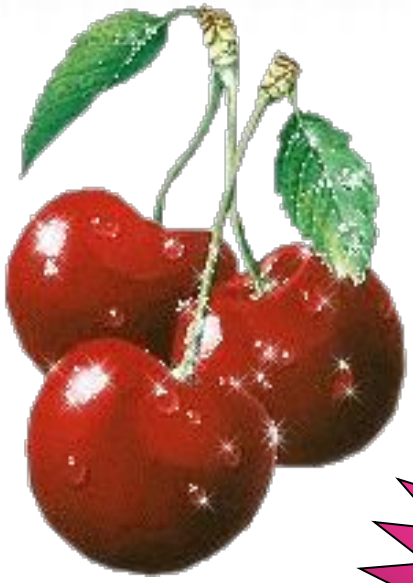

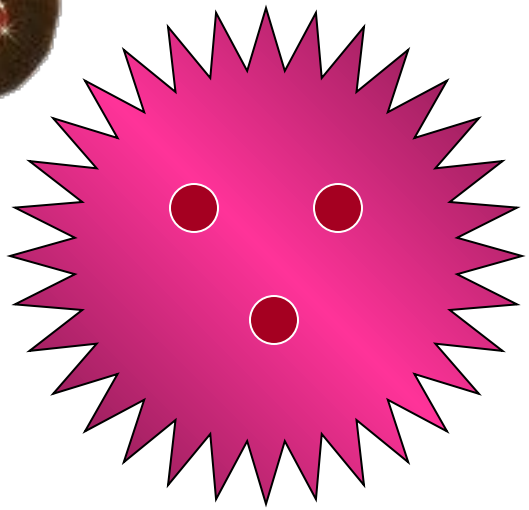

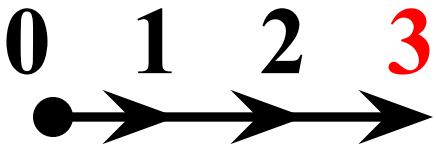

Тройка – третий из значков -
Состоит из двух крючков.

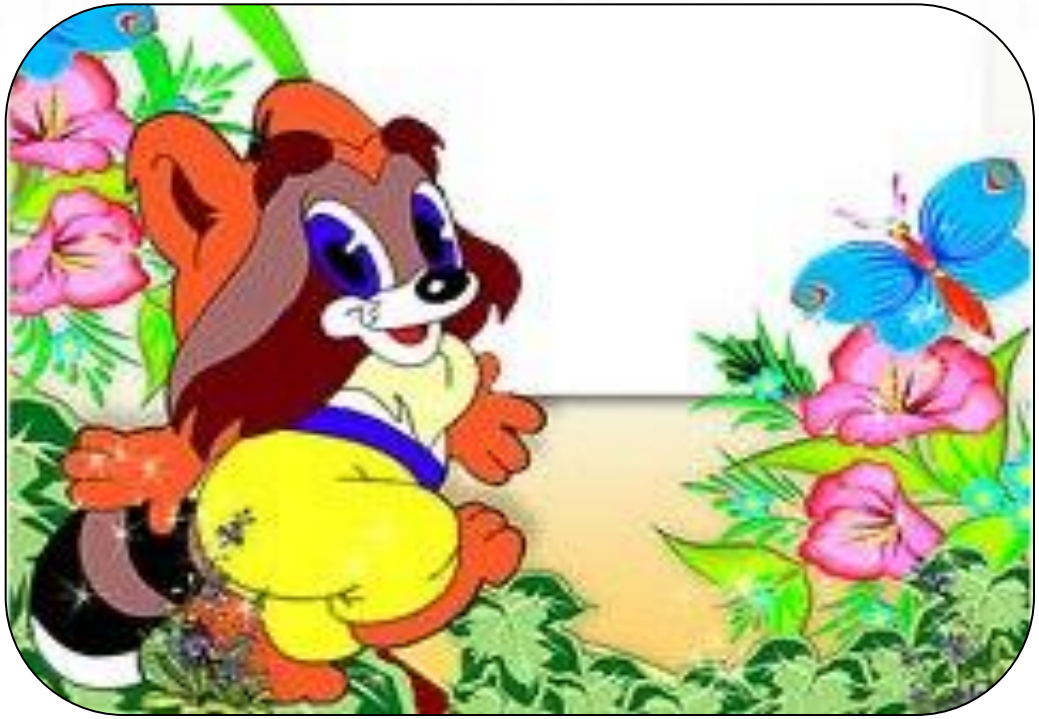

Электронная физминутка для глаз

«Крошка Енот»

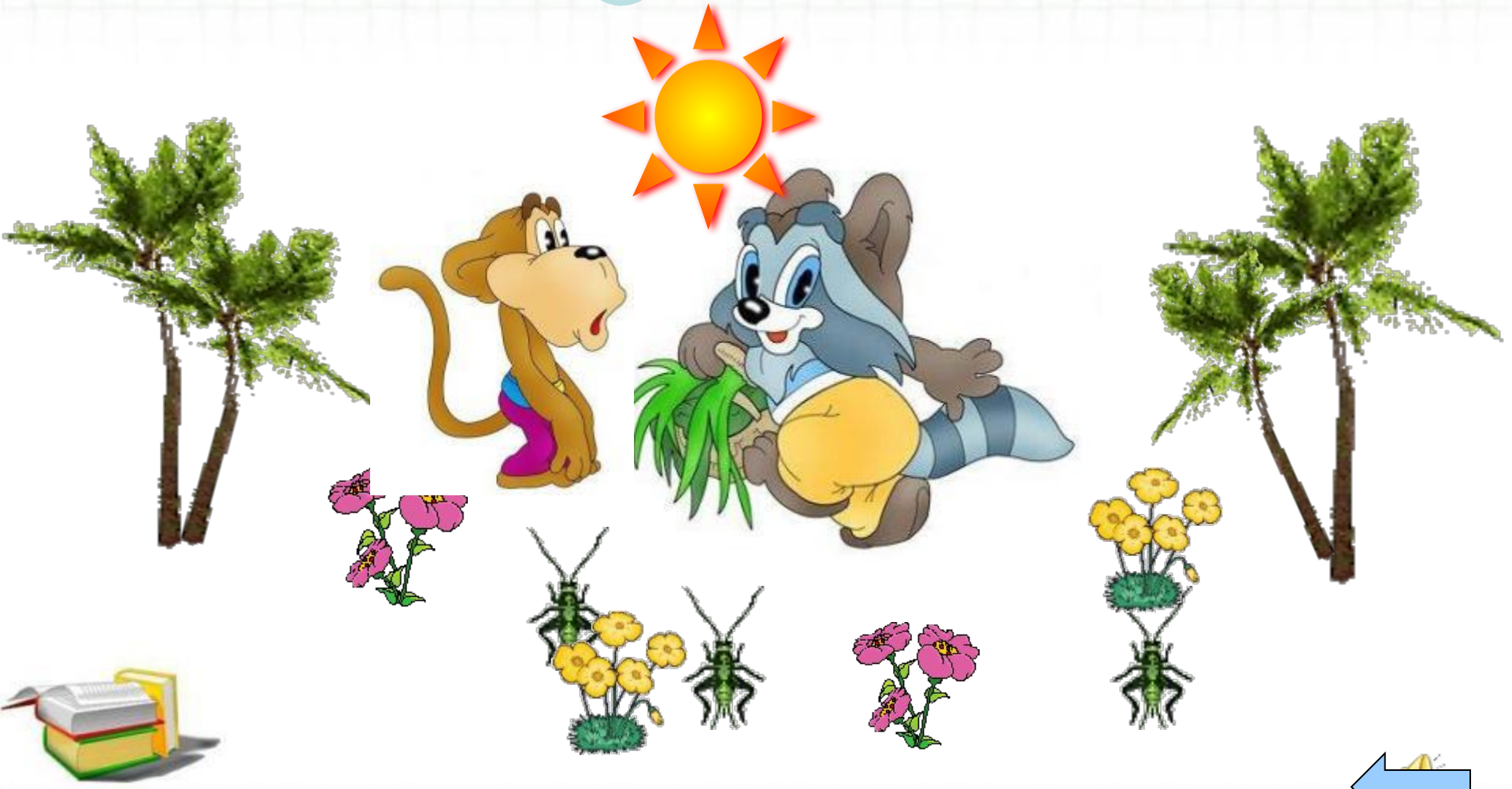

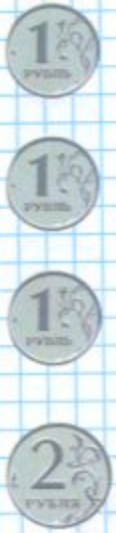

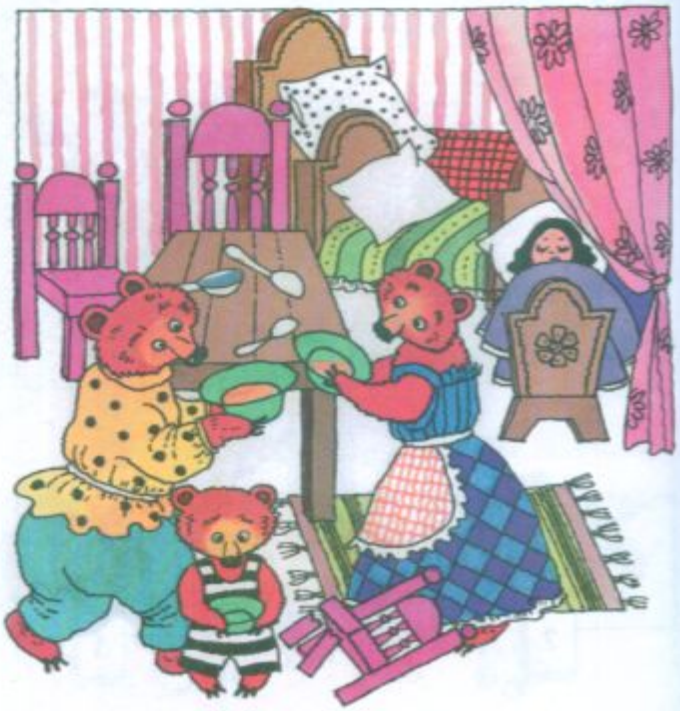

КАК НАБРАТЬ МОНЕТАМИ 3 Р.?

Два да один — это □.
Три без одного — это □.

Расскажи по рисунку, о ком или о чём можно сказать: 2 да 1 — это 3.

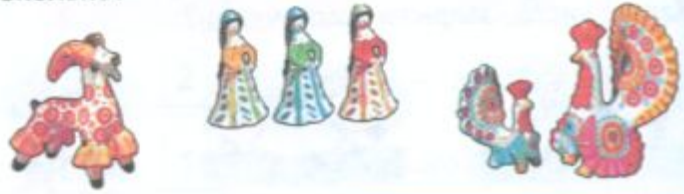

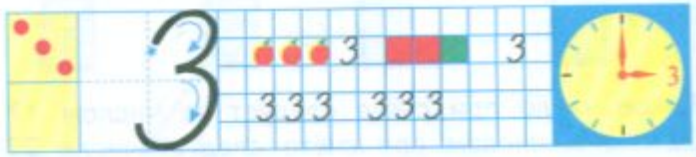

Сколько?

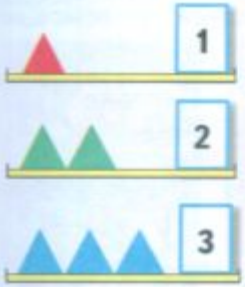

Сравни, что больше, а что меньше:

1 или 2?

3 или 2?

3 или 1?

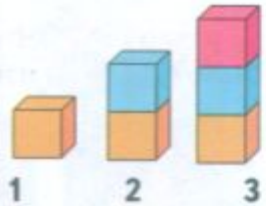

Расскажи по картинке, чего больше, чего меньше, чего поровну.

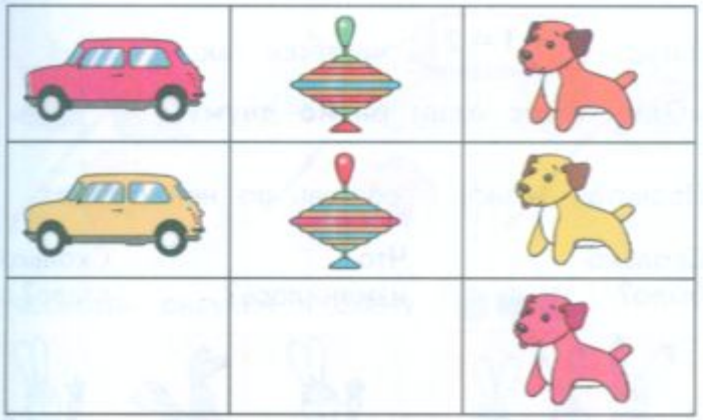

Объясни, что можно сделать, чтобы всех игрушек стало поровну. Укажи два способа.

Разбей эти предметы на 2 группы. Сколько предметов в каждой группе?

Какое число при счёте называют:
сразу после числа 2? между числами 1 и 3?

Какое число закрыто карточкой?

3 —

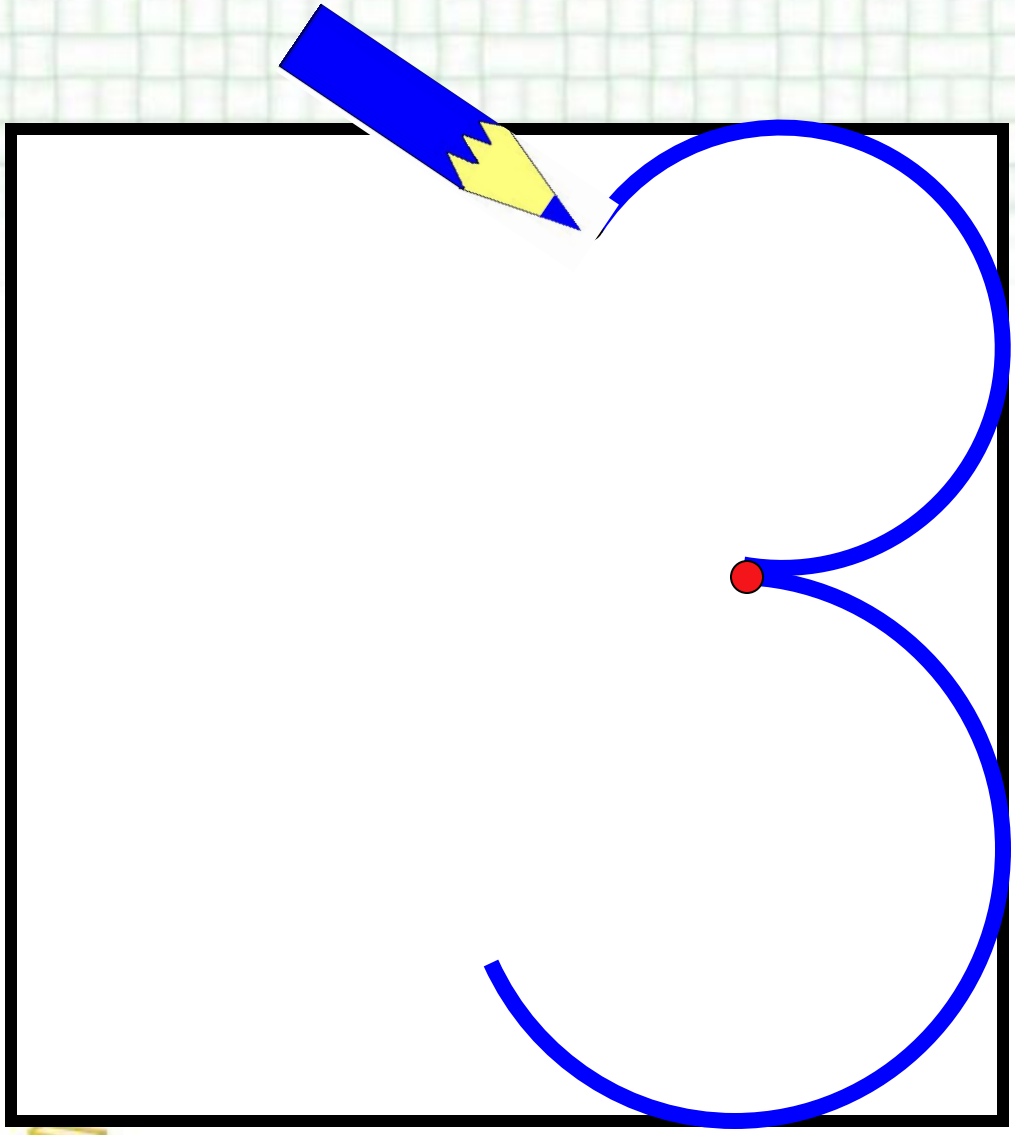

это 2 и □.

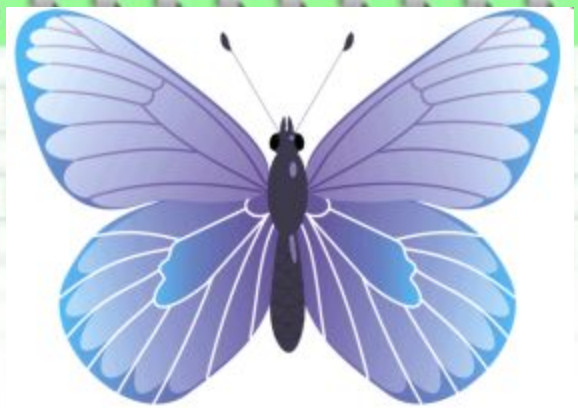

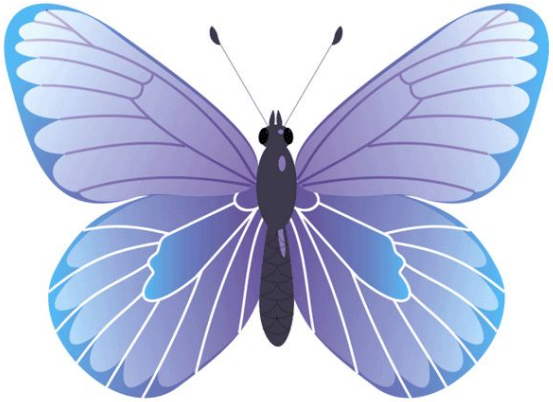

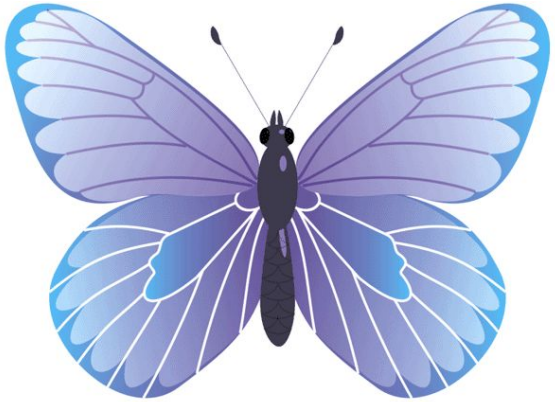

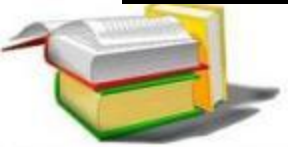

Сравнение предметов

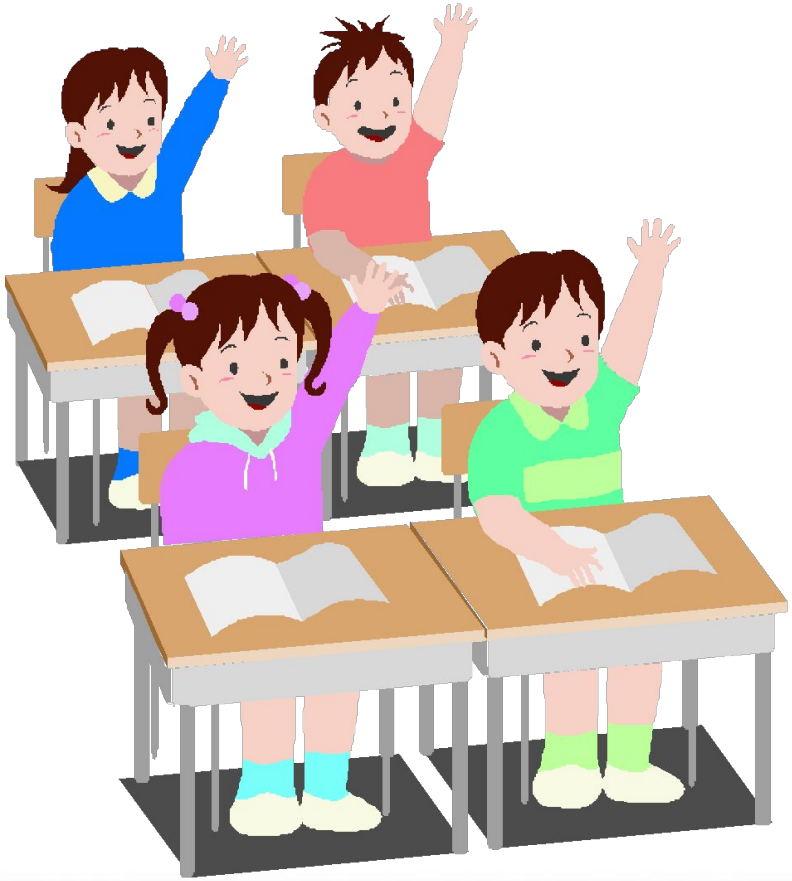

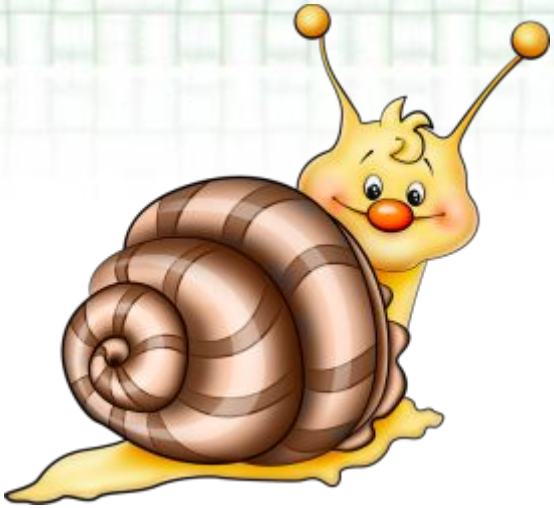

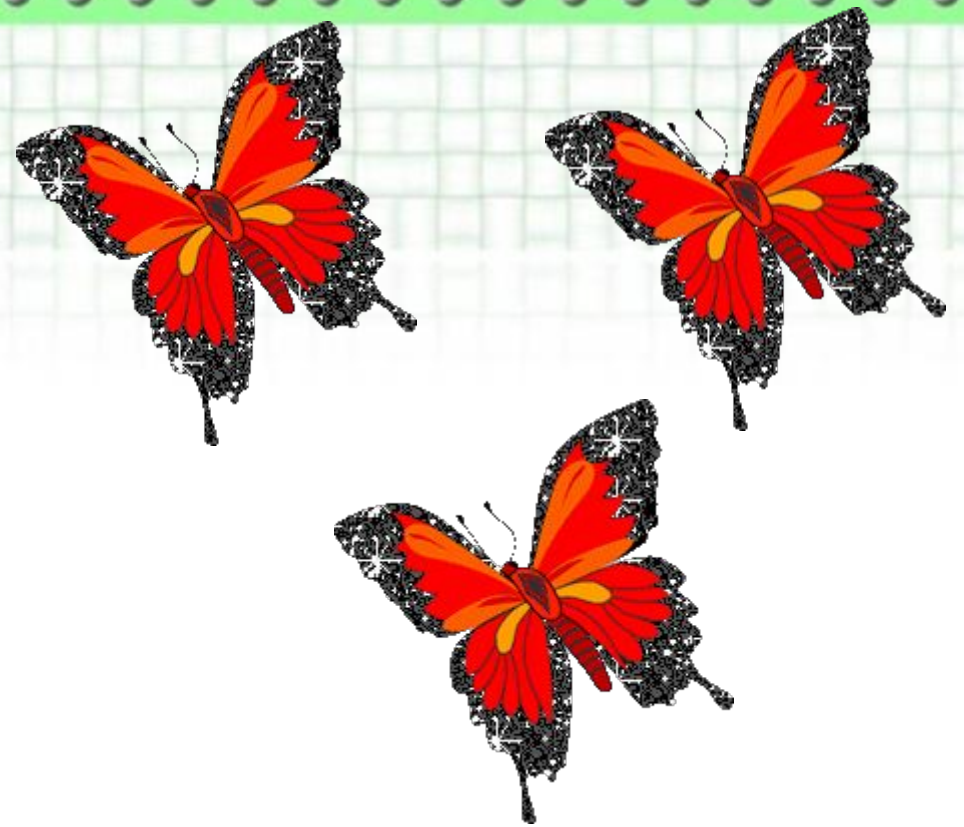

$1 < 3$

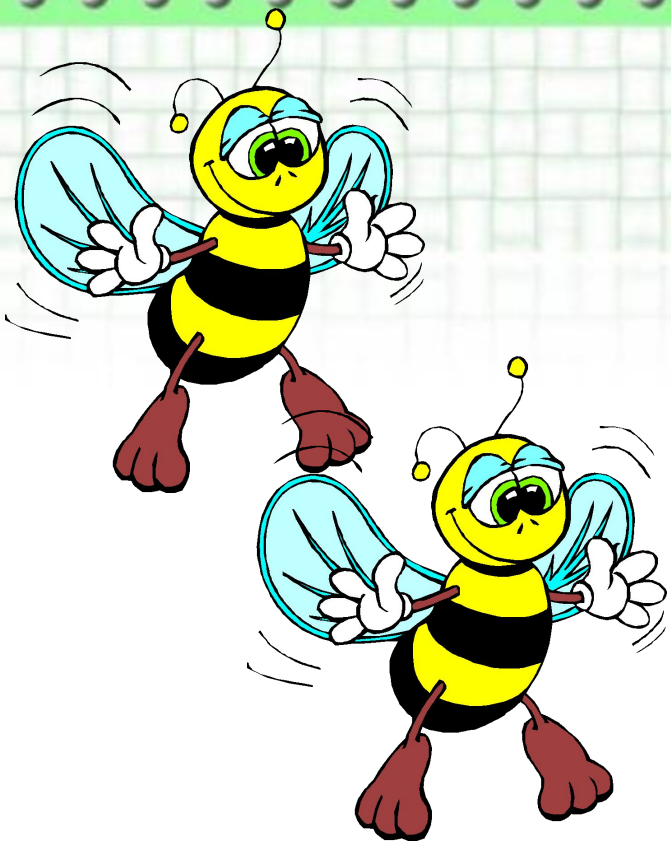

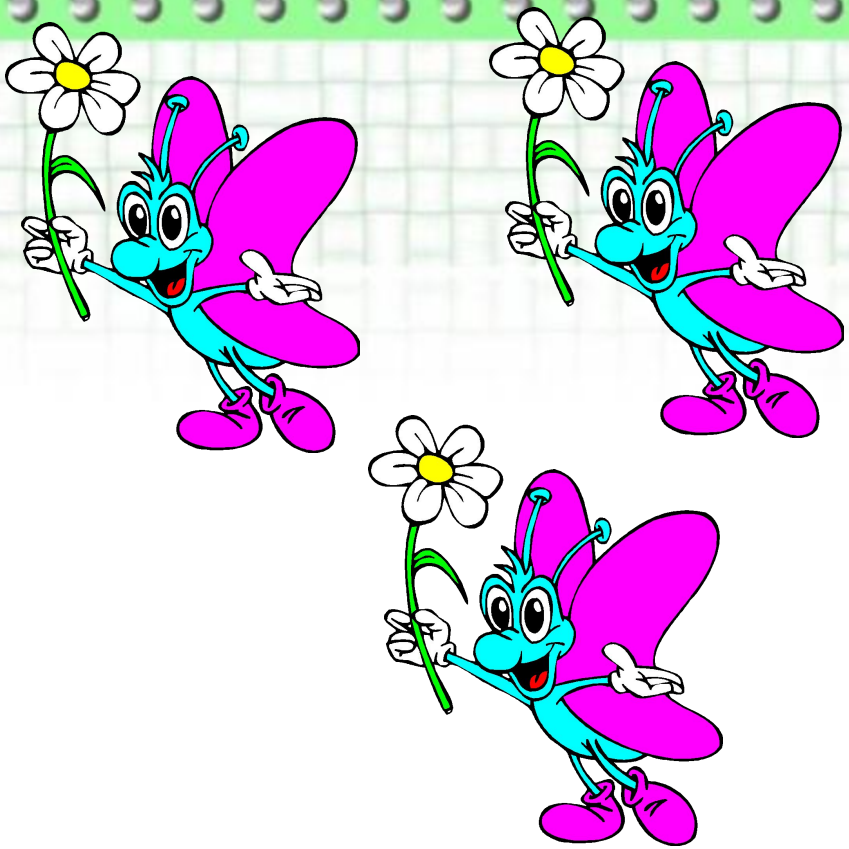

$$2 < 3$$

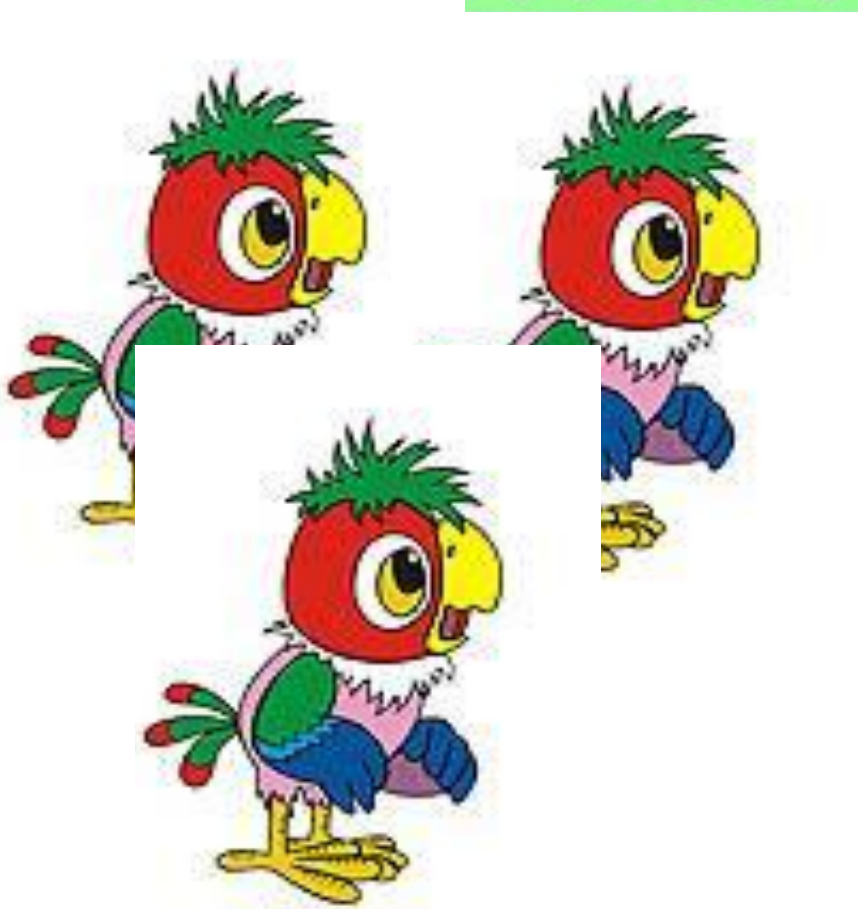

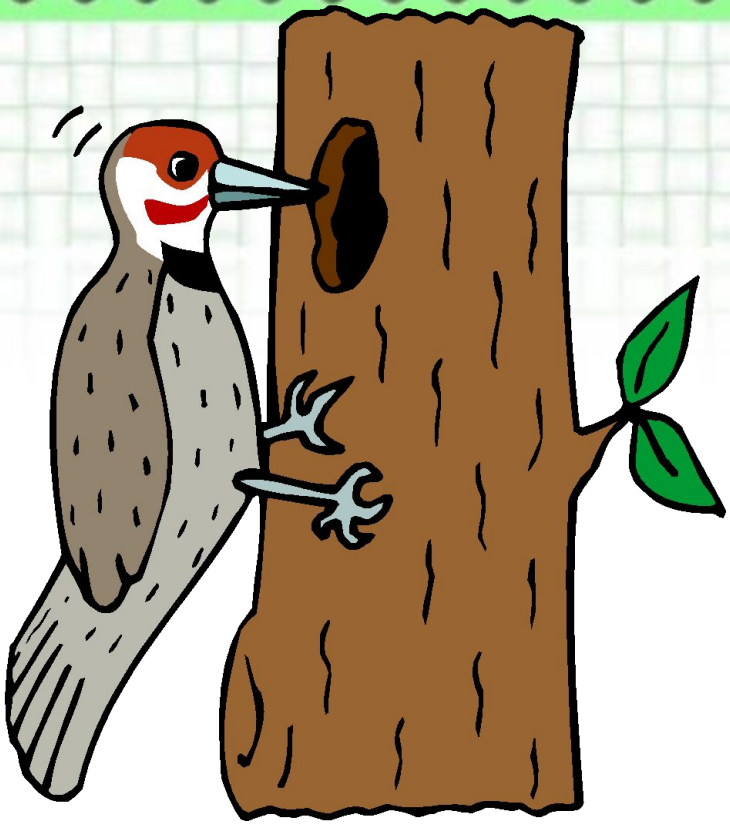

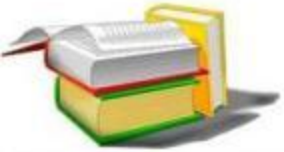

$$3 > 1$$

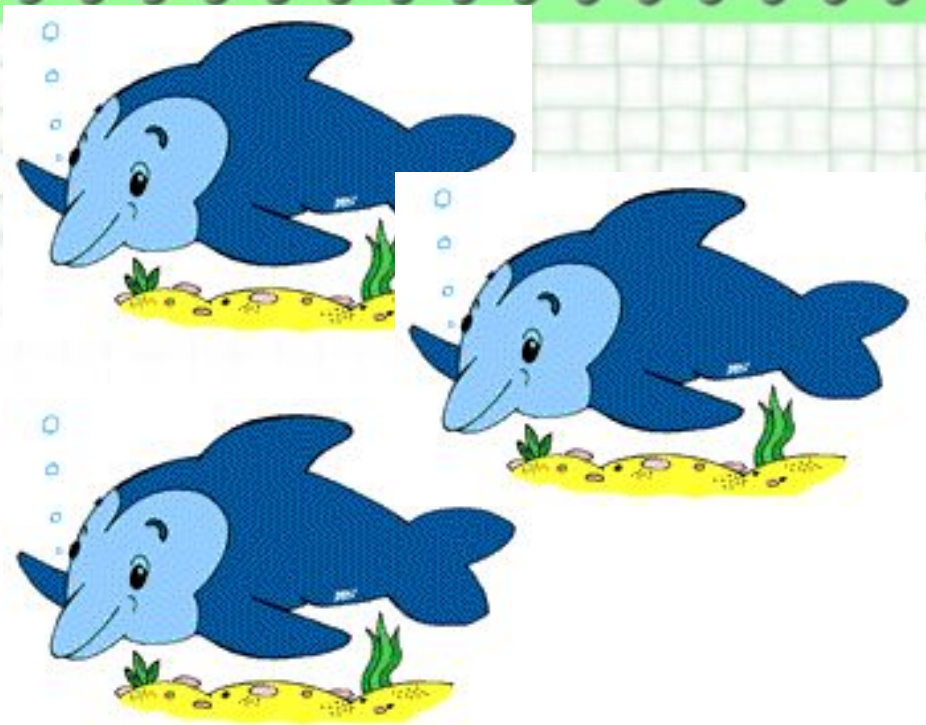

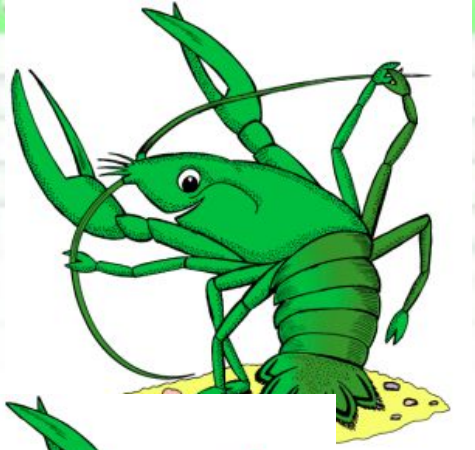

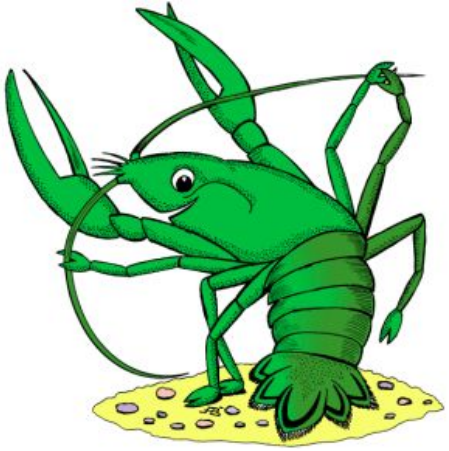

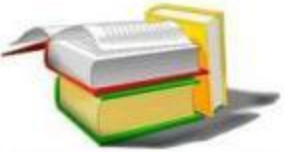

3 > 2

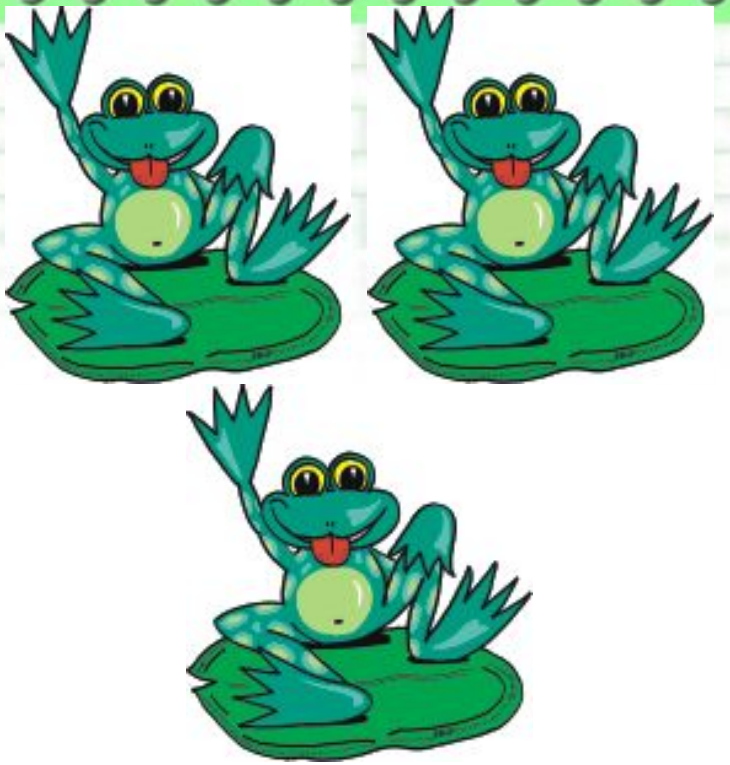

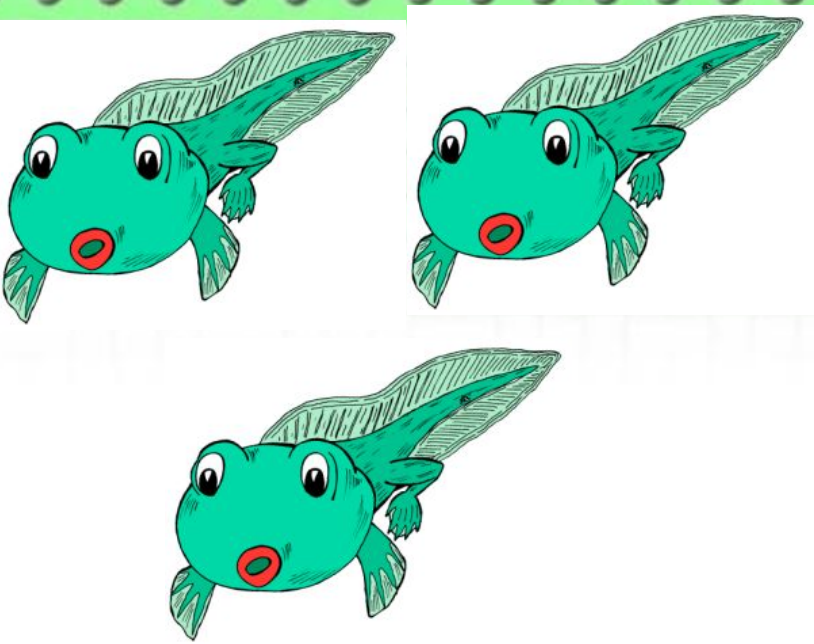

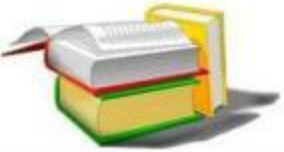

3 = 3

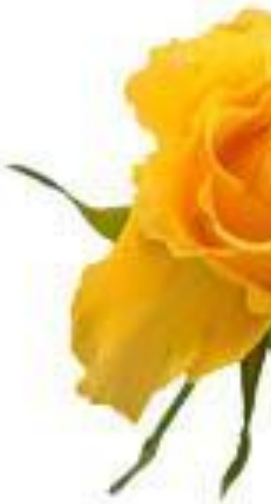

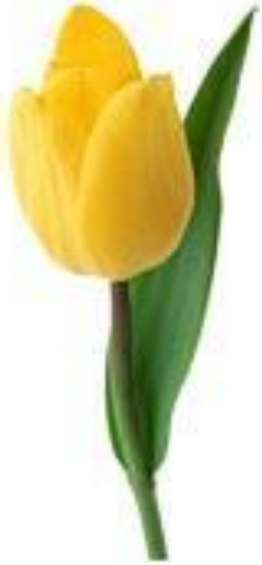

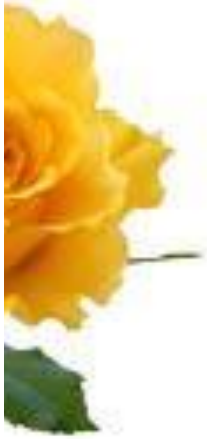

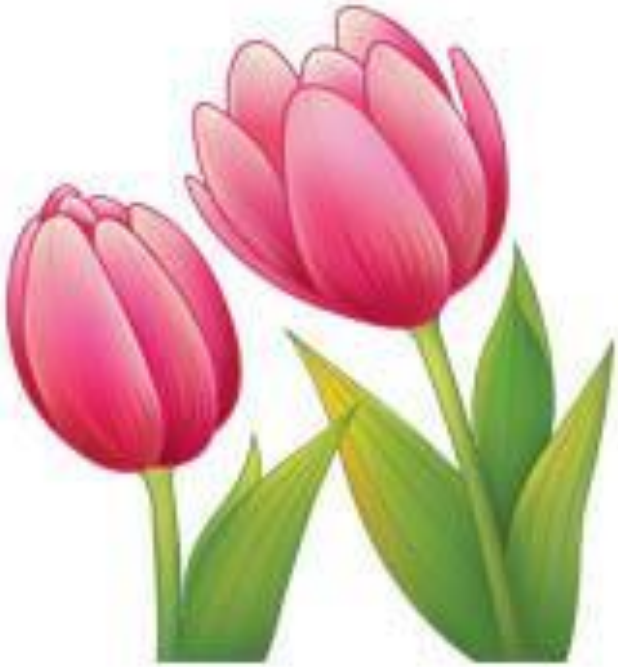

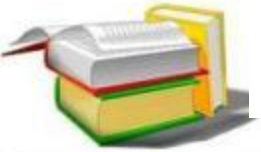

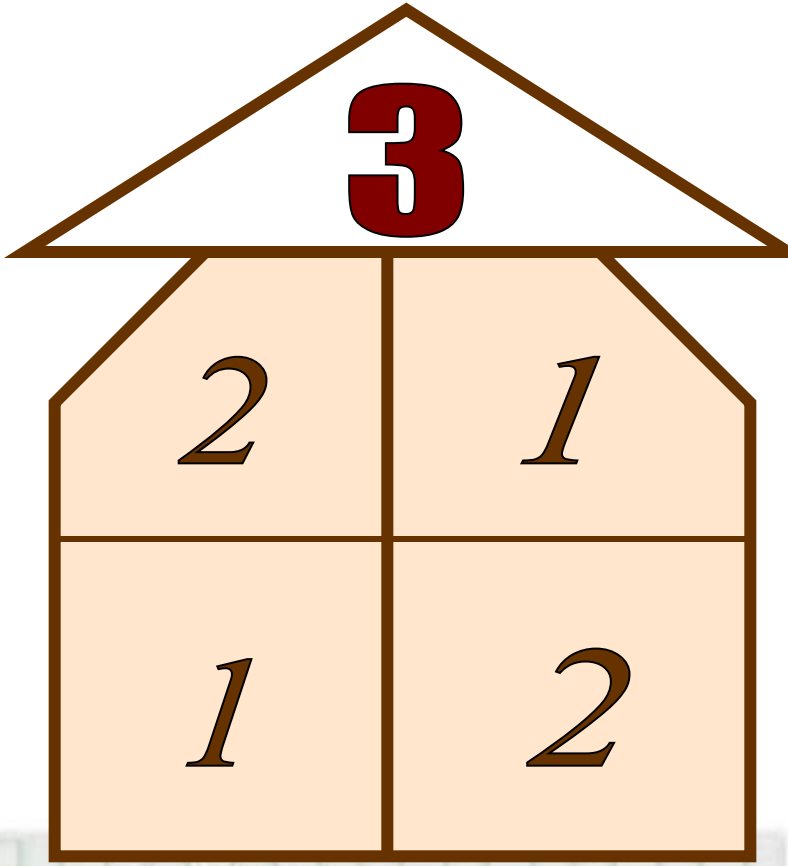
3
2
1
1
2