Урок- путешествие «В гости к госпоже Зиме»

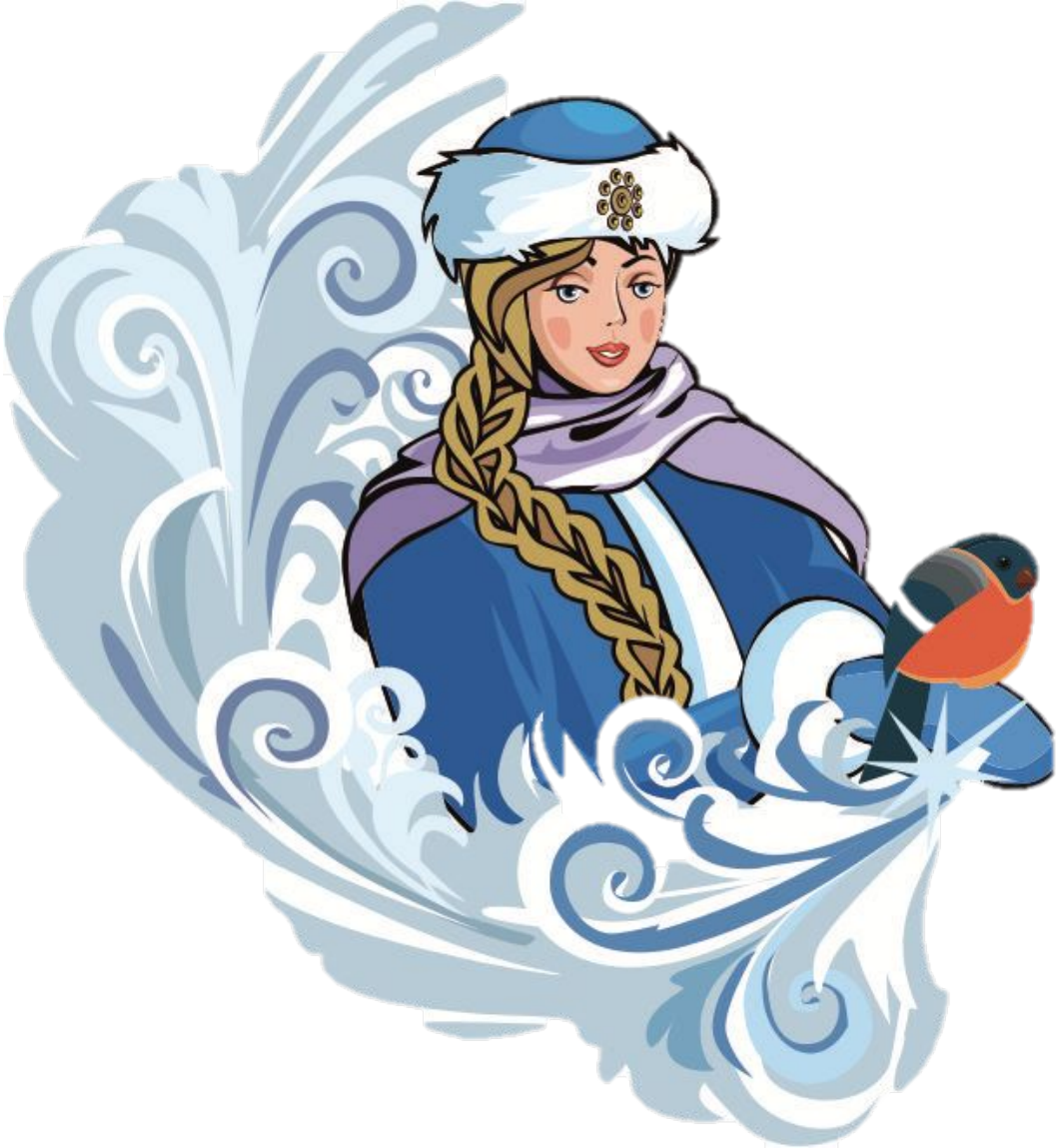

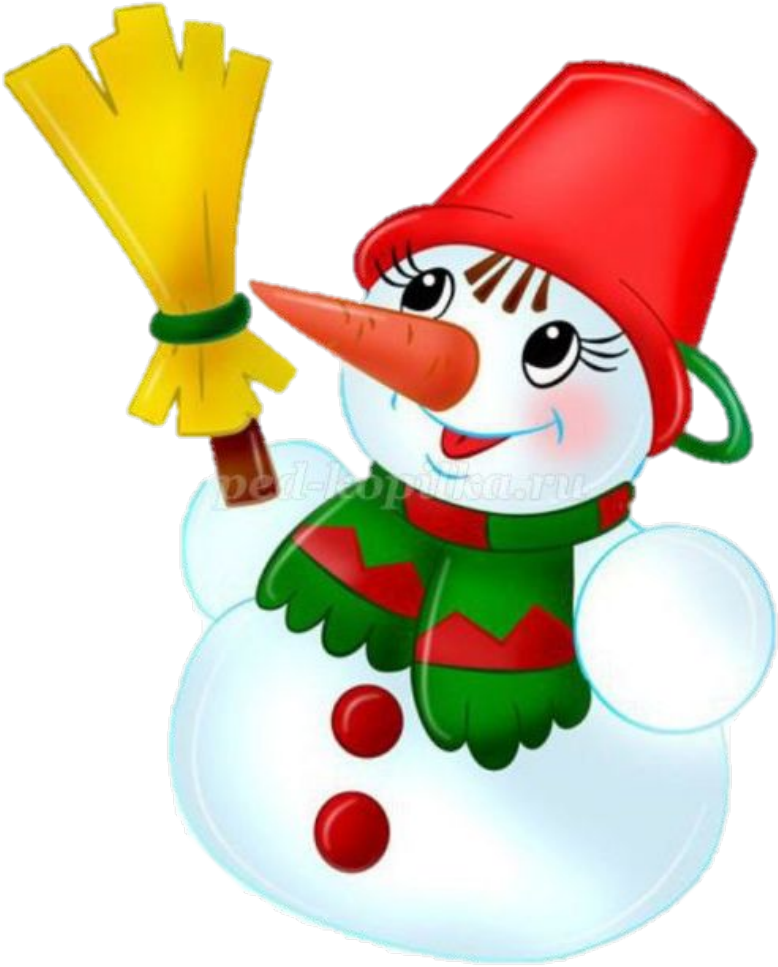
ped-kopilka.ru

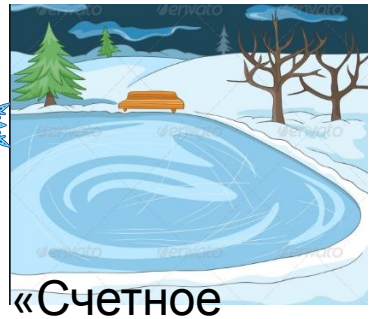

«Счетное озеро»

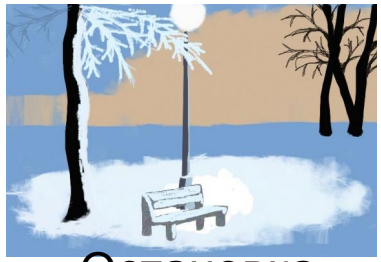

«Остановка»

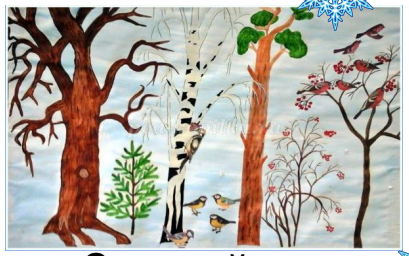

«Зимний лес»

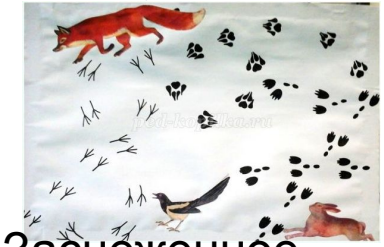

«Заснеженное поле»

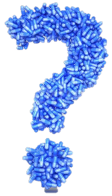

Станция «Вопроскино»

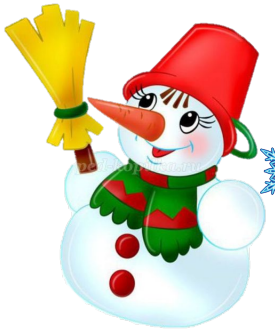

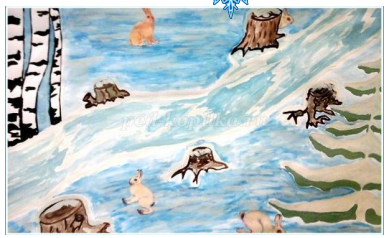

«Геометрическая дорога»

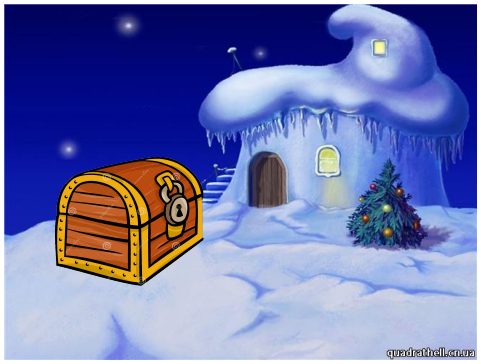

«Сюрприз»

«Заснеженное поле»

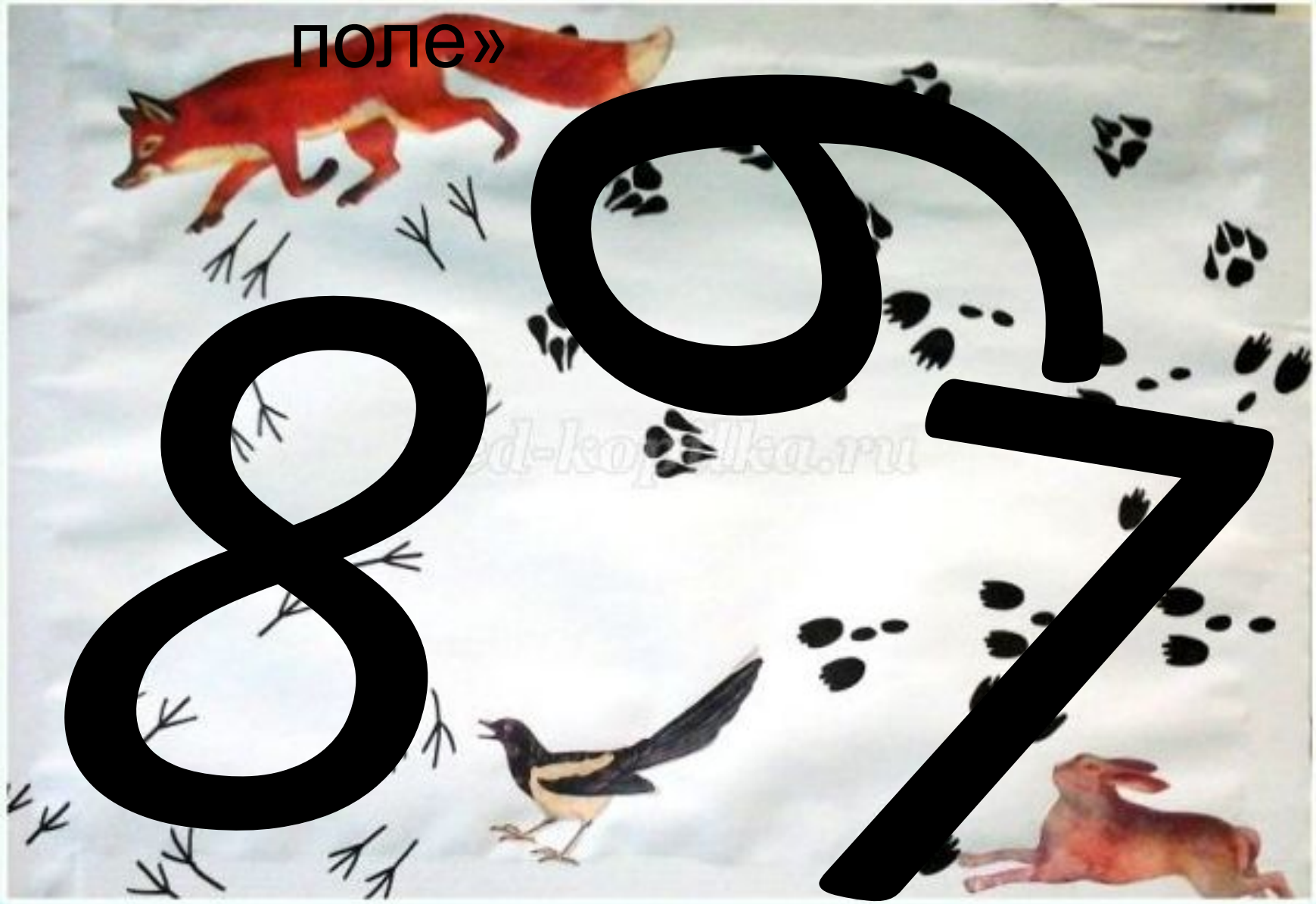

«Счетное озеро»

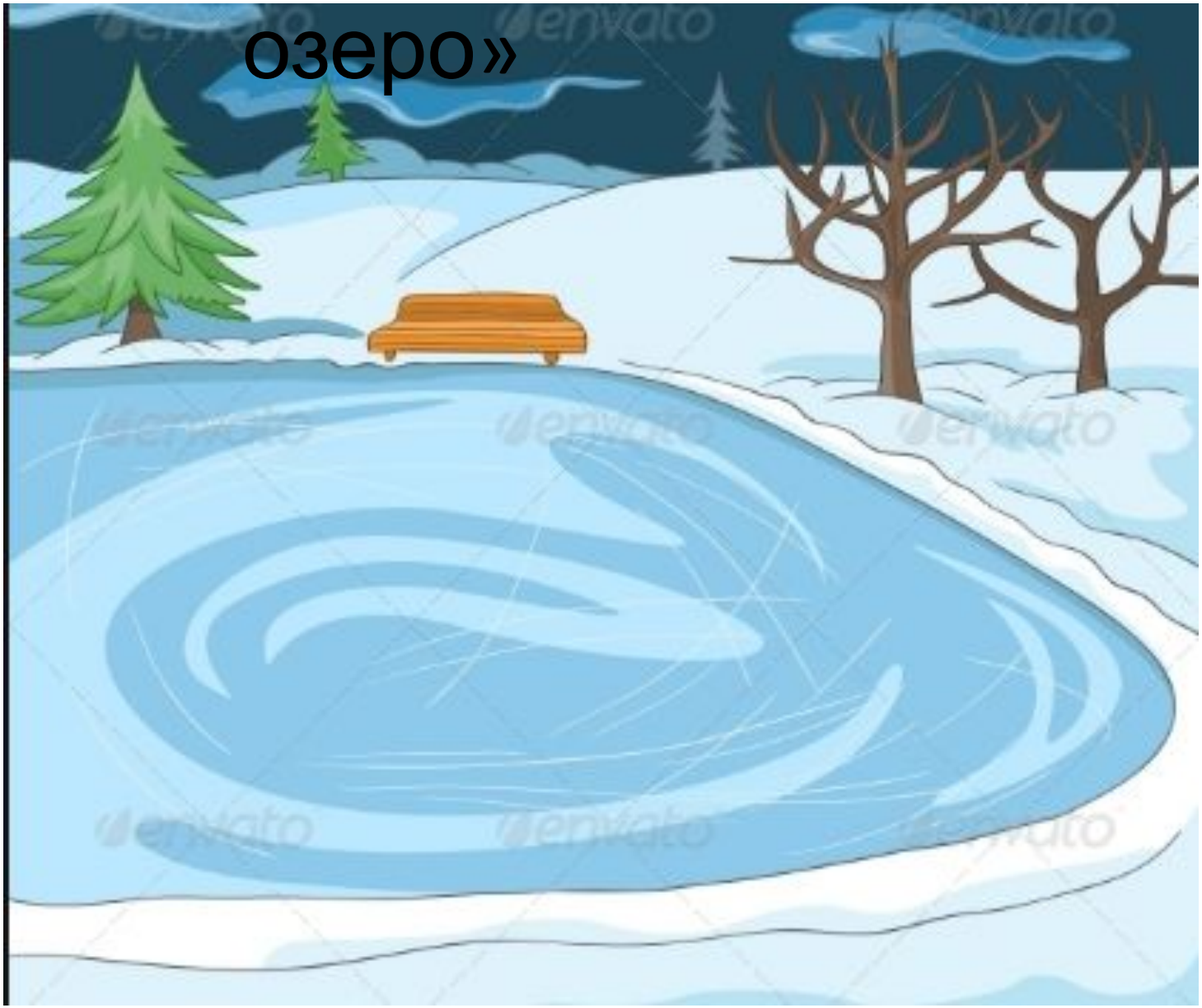

«Остановка»

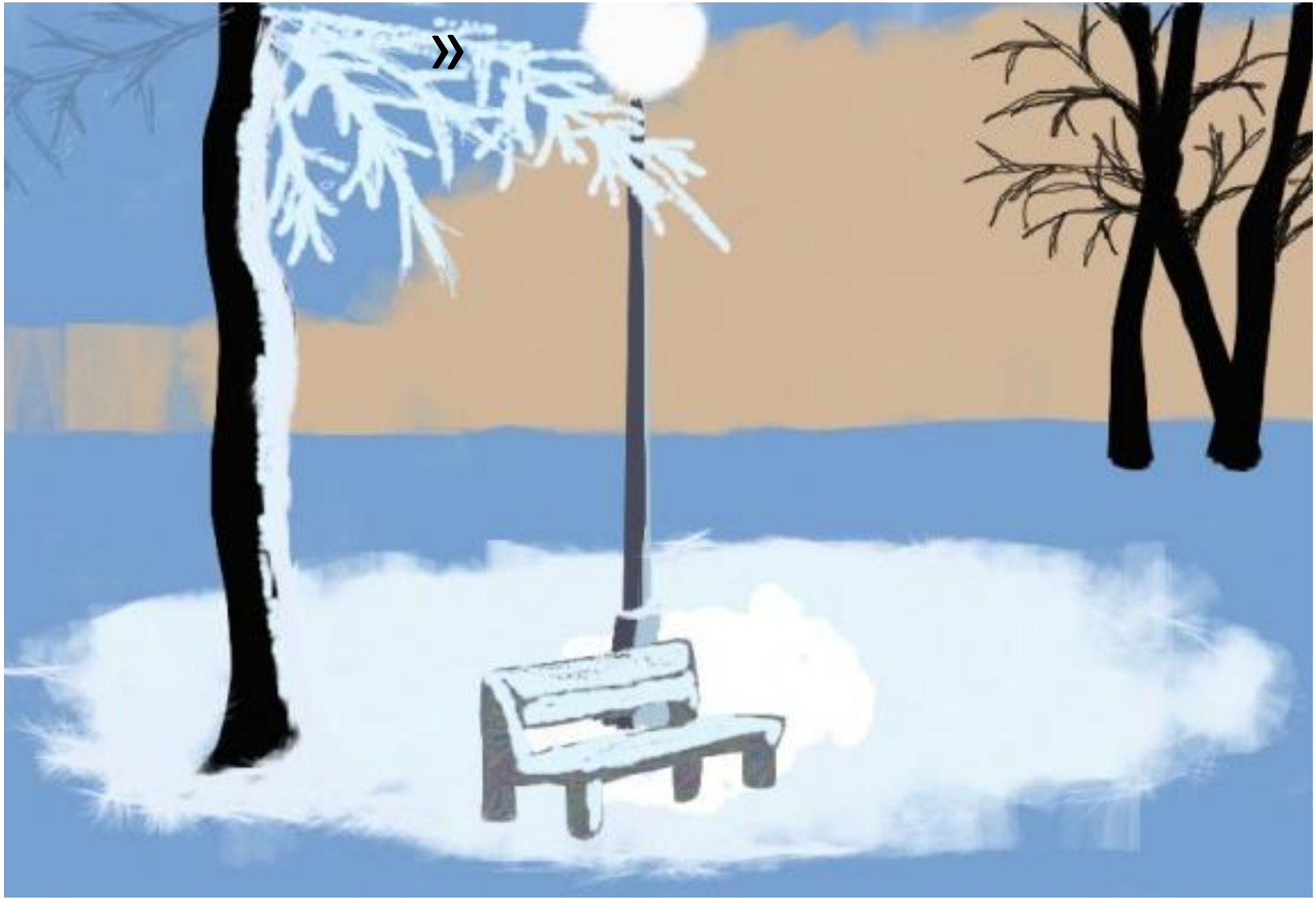

«Зимний лес»

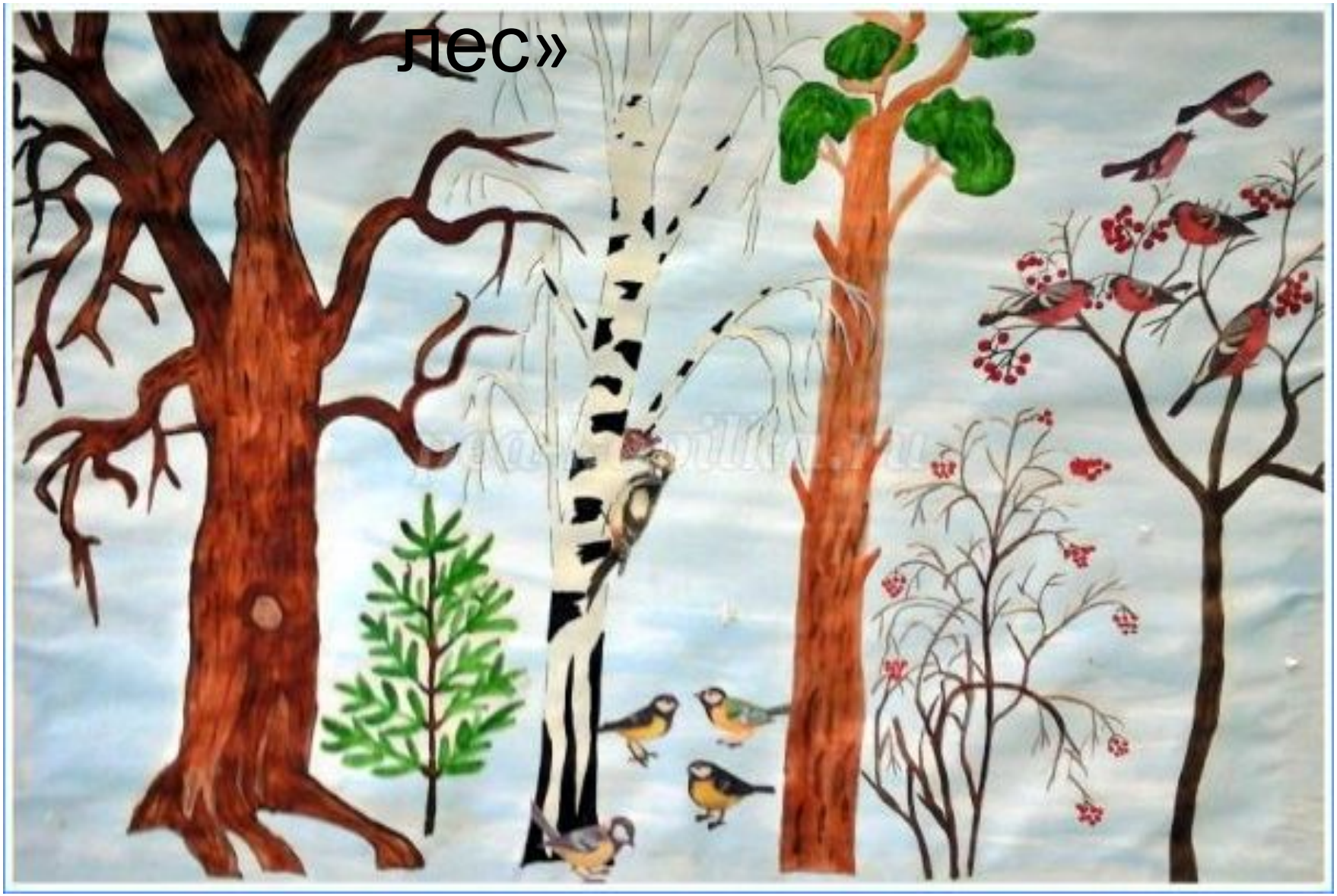

Задача

У дятла было 5 шишек. Он принёс еще 2 шишки. Сколько шишек стало у дятла?

Какое условие задачи?

Вопрос задачи?

Каким действием решается задача?

Почему действием сложения?

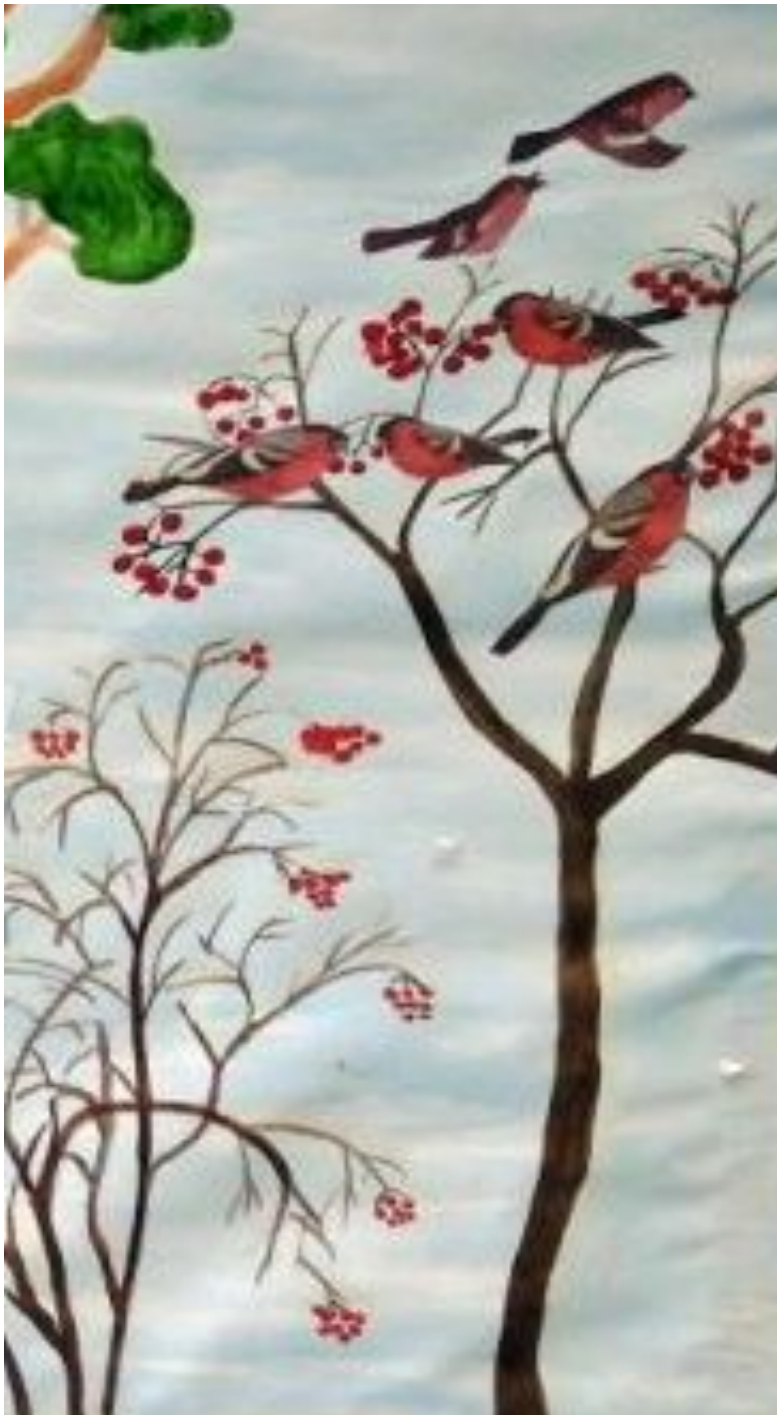

Составь задачу по изображению

На ветке рябины сидело 6 снегирей. 2 снегиря улетело. Сколько снегирей осталось на рябине?

Ответ: 4 снегиря осталось

Найди закономерность и продолжи стоку

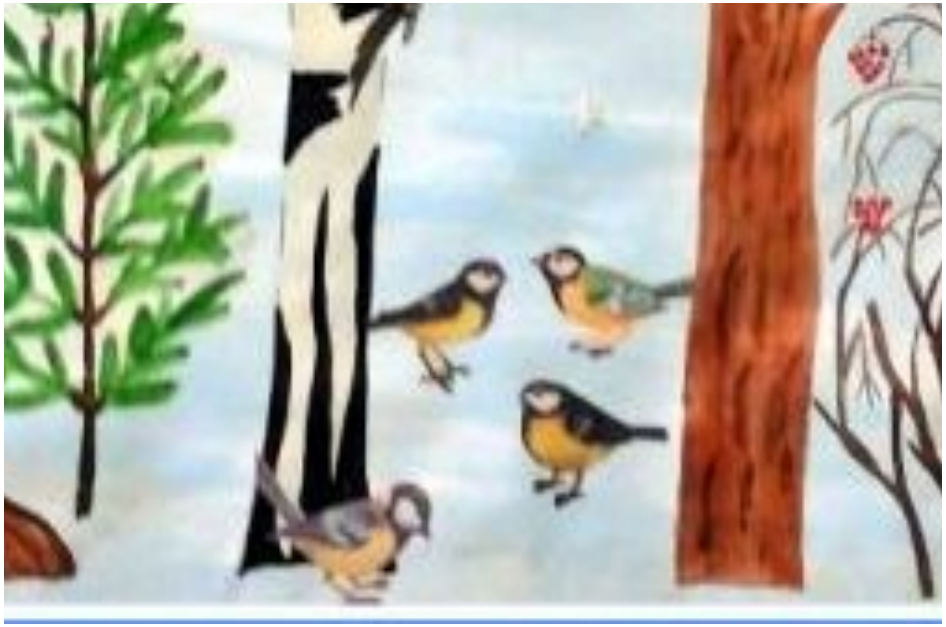

1,3,5,7… **9,11**

30,25,20,15… **10,5**

10,20,30,40… **50,60**

Станция «Вопроскино»

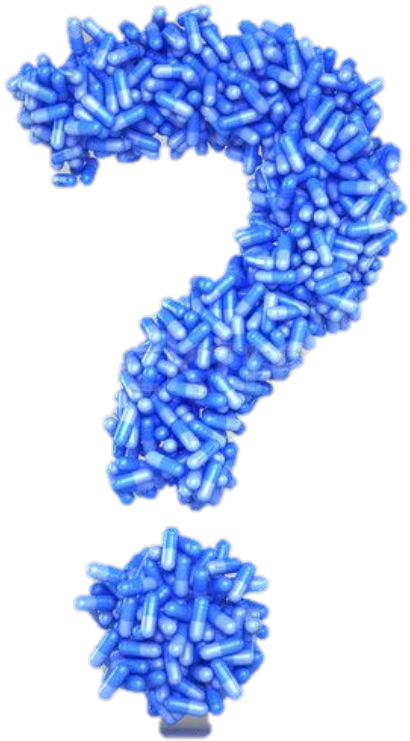

«Геометрическая дорога»

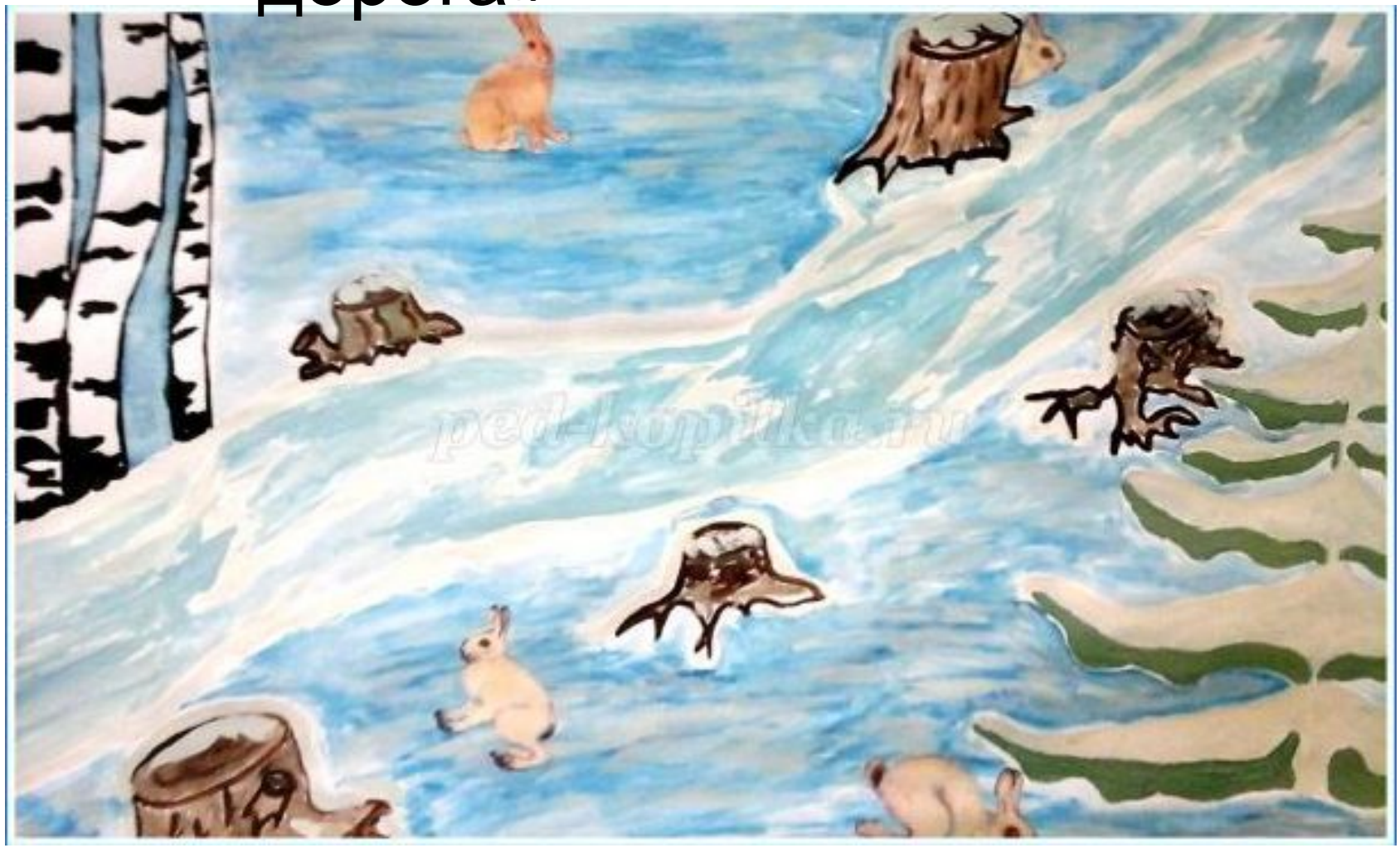

Какие фигуры вы видите?

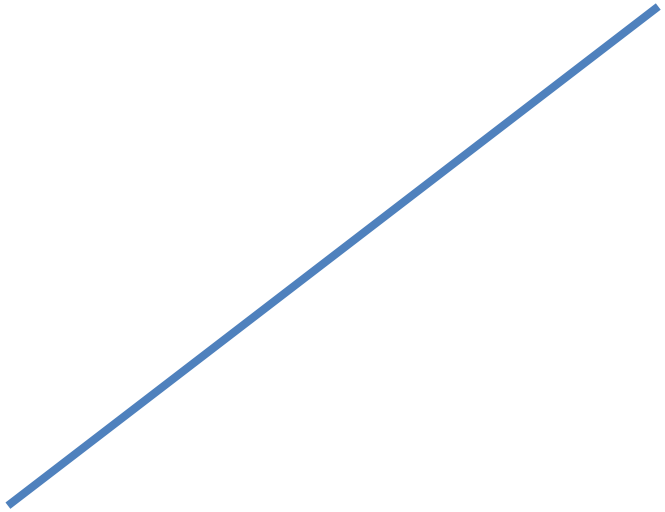

пряма
я

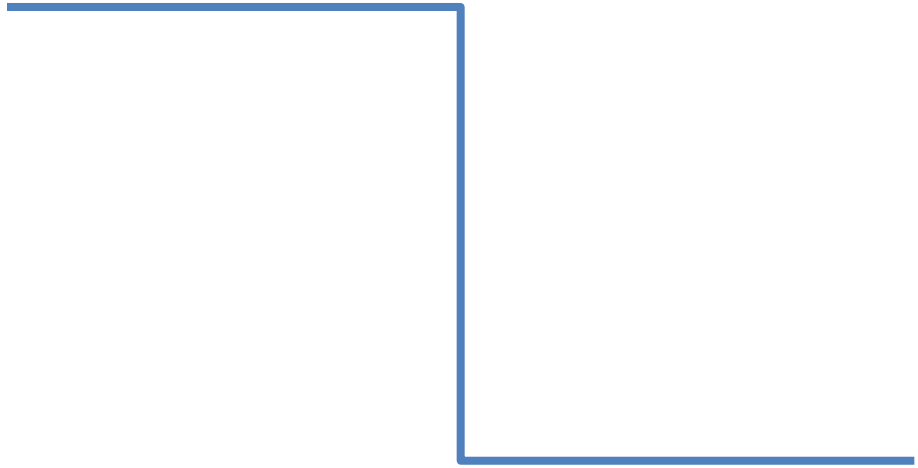

крива
я

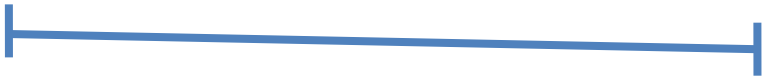

отрезо
к

Дорога похожа на «кривую» линию

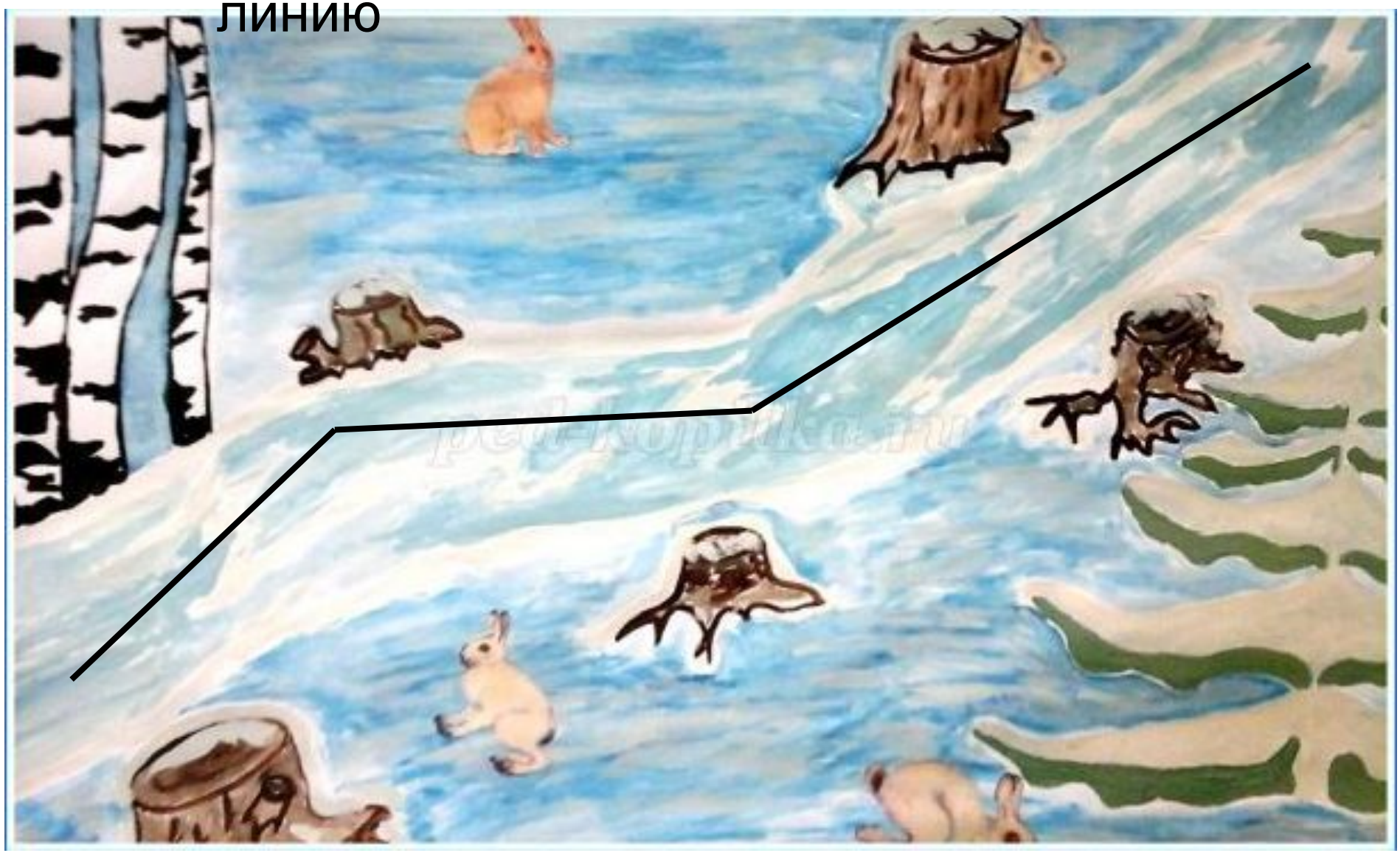

Какие фигуры вы видите?

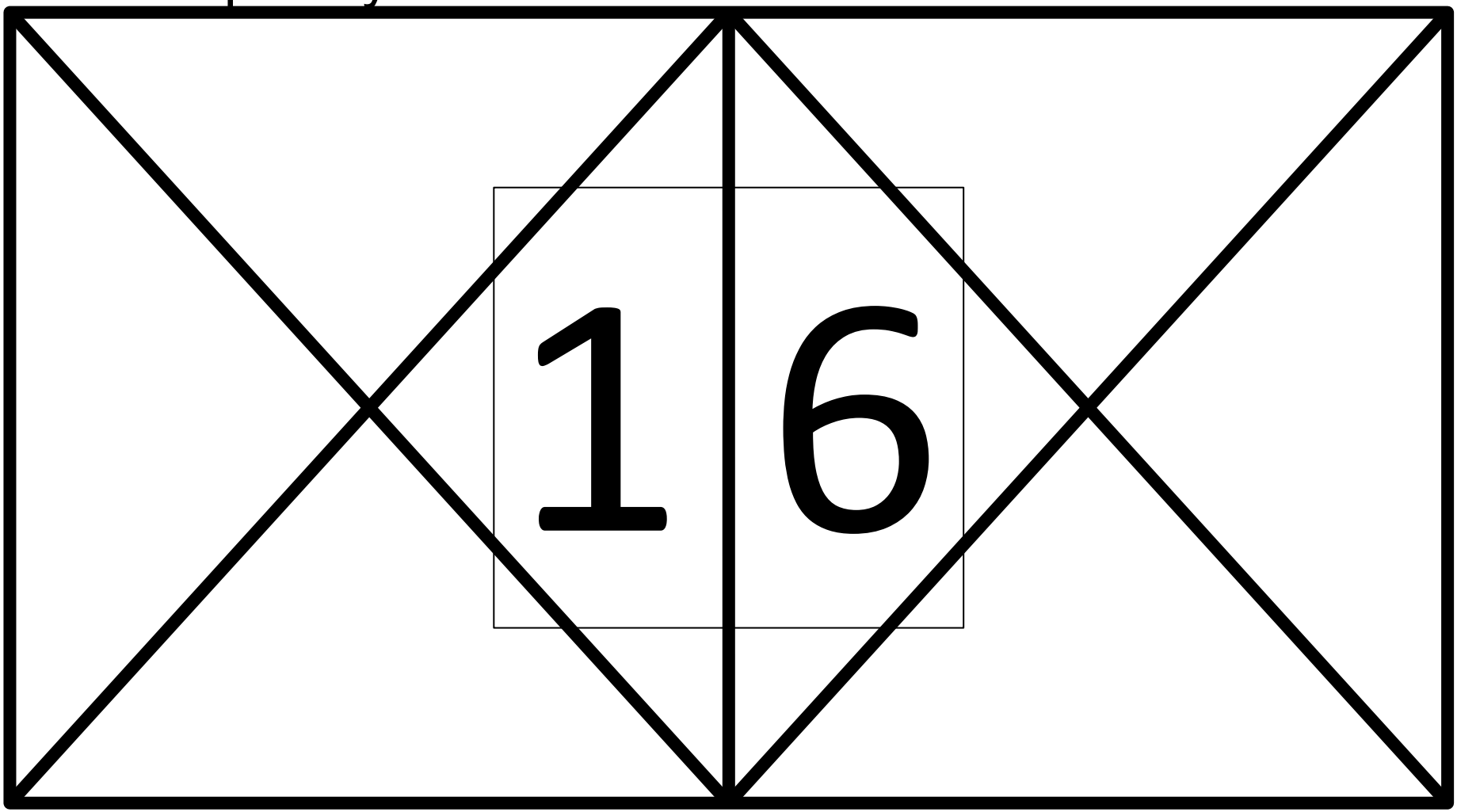

Сколько треугольников в прямоугольнике?

Подбери ключ

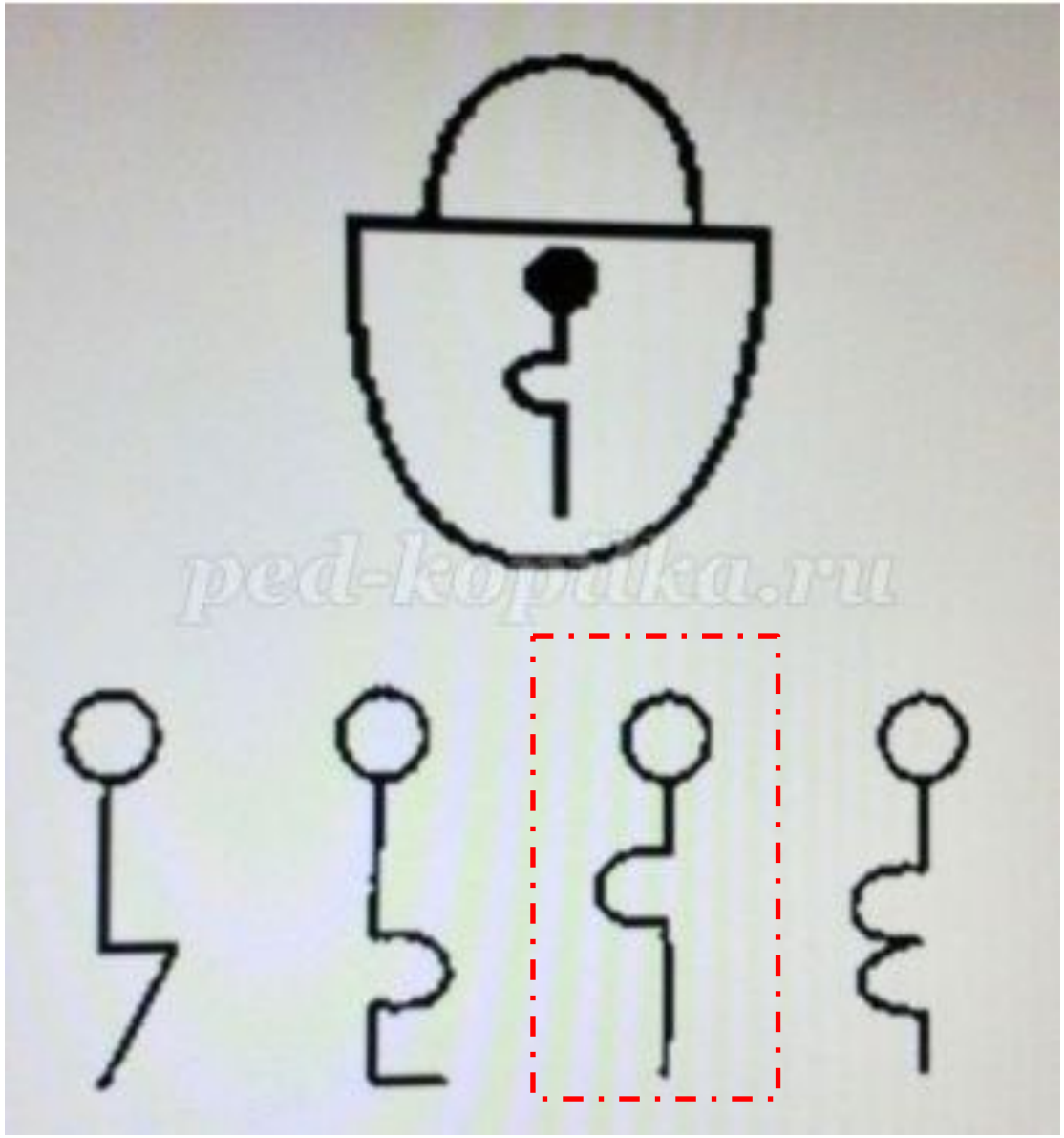

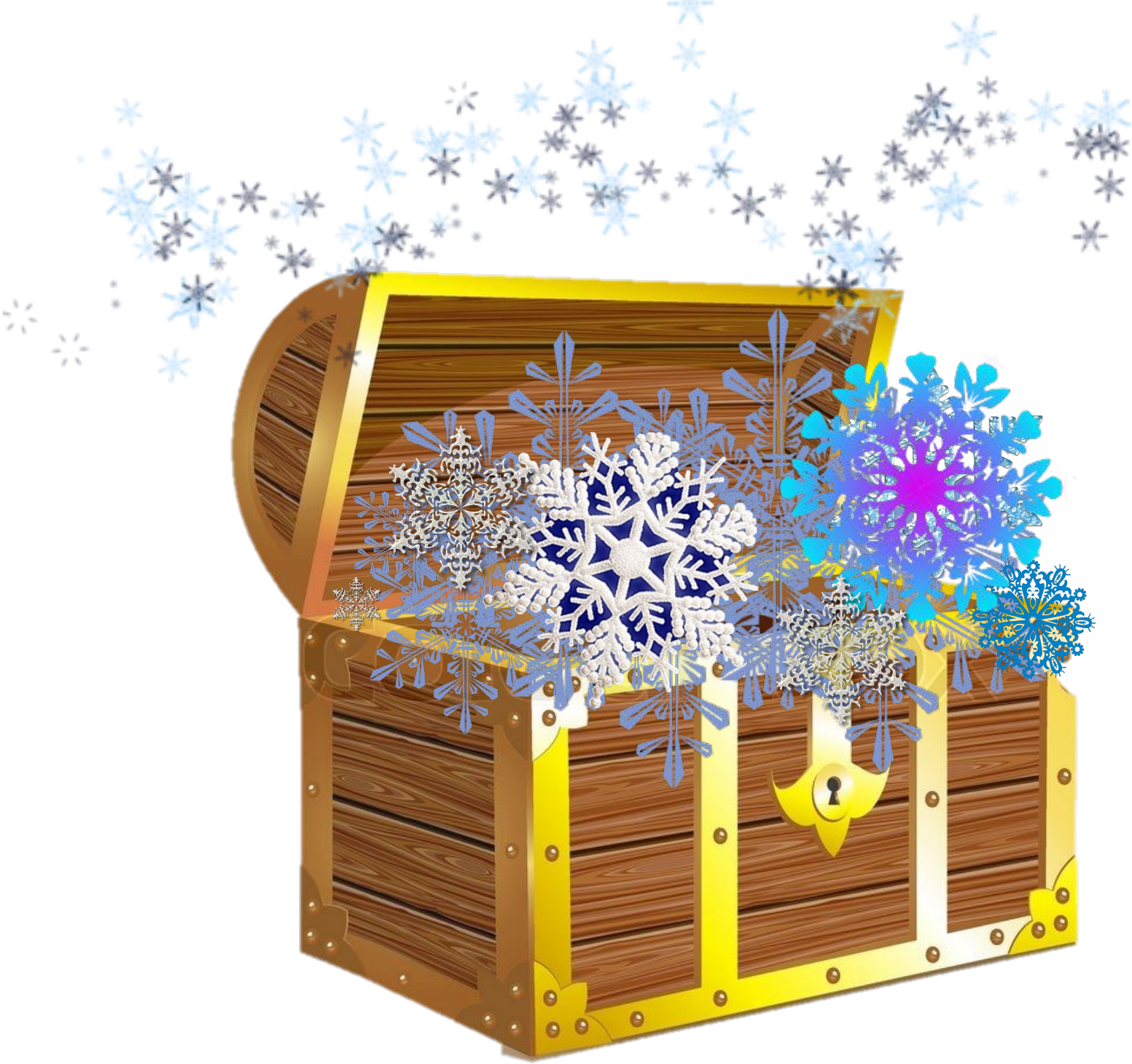

До новых встреч!

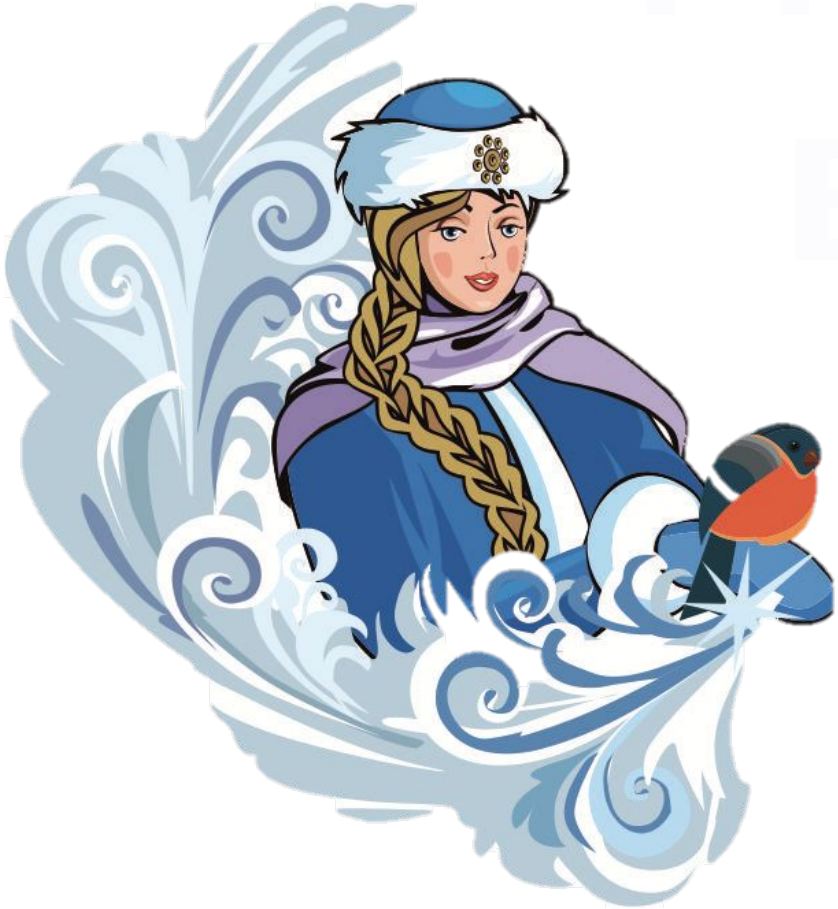

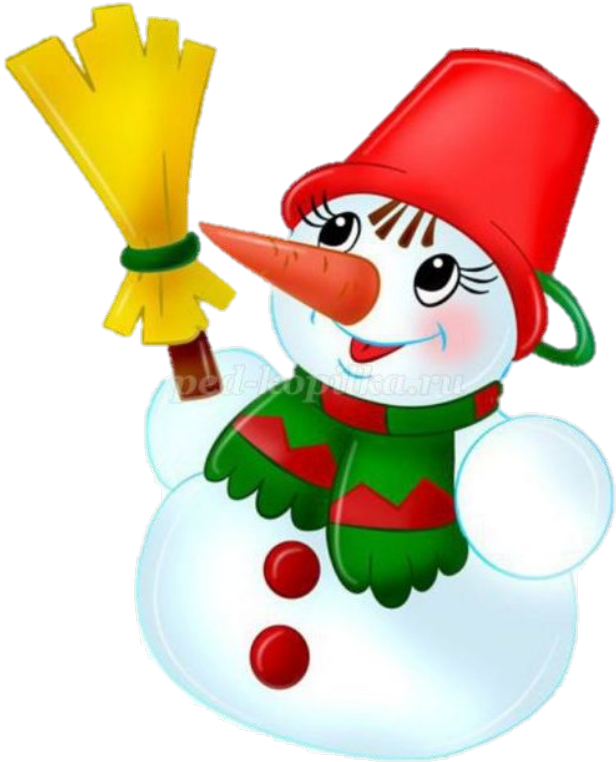