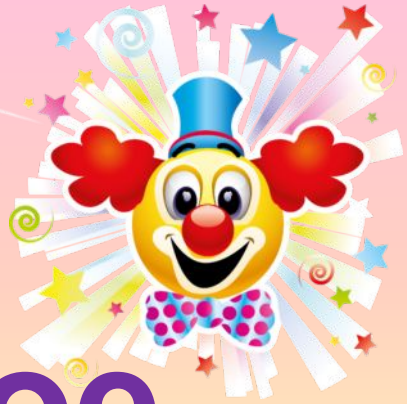

Математическое путешествие

FokinaLida.75@mail.ru

Тренируем мышление

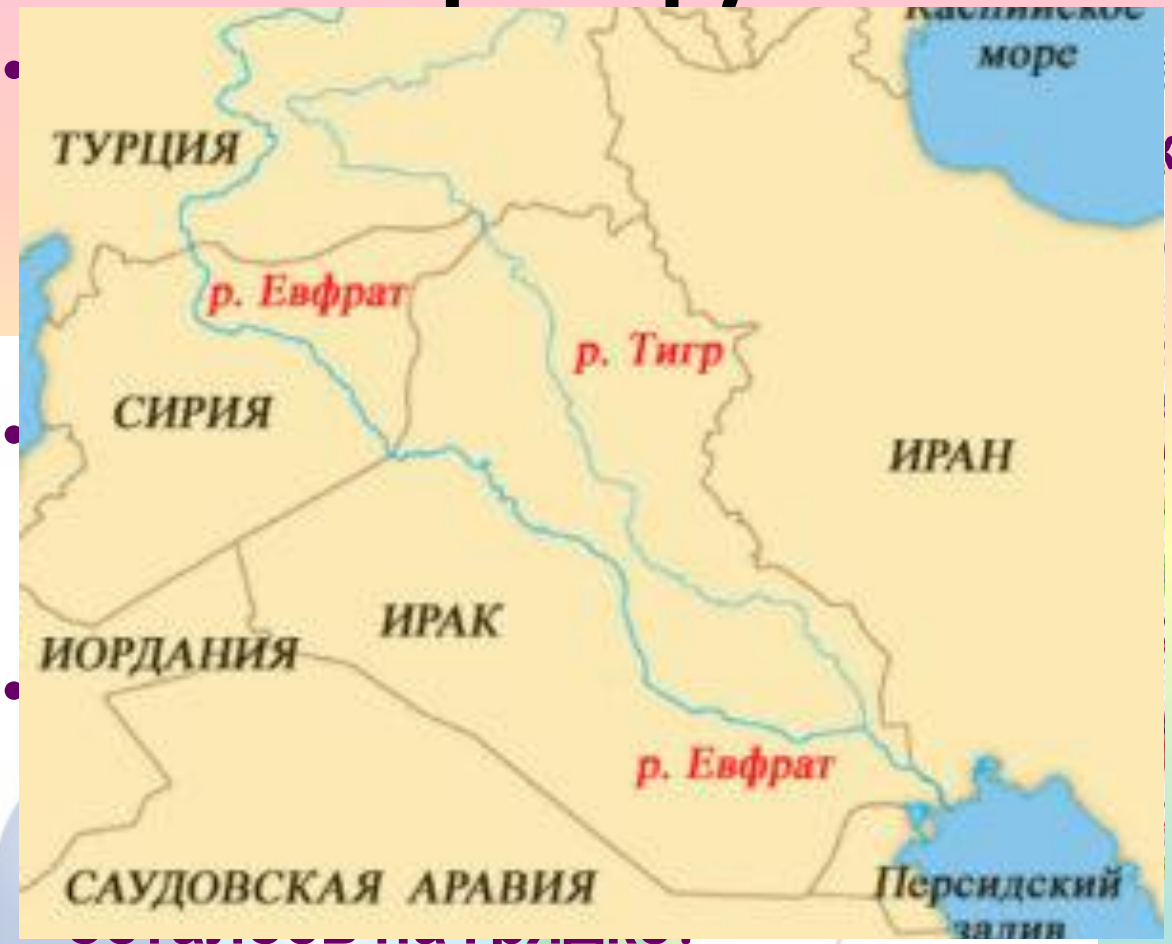

- Какой город летает?
- Какая река самая страшная?

ОТВЕТ: Неизвестно

ОТВЕТ: Нет, он не умеет говорить.

ОТВЕТ: Нисколько. Остальные улетели.

ОТВЕТ: Орёл

ОТВЕТ: Тигр

FokinaLida.75@mail.ru

Решите задачу:

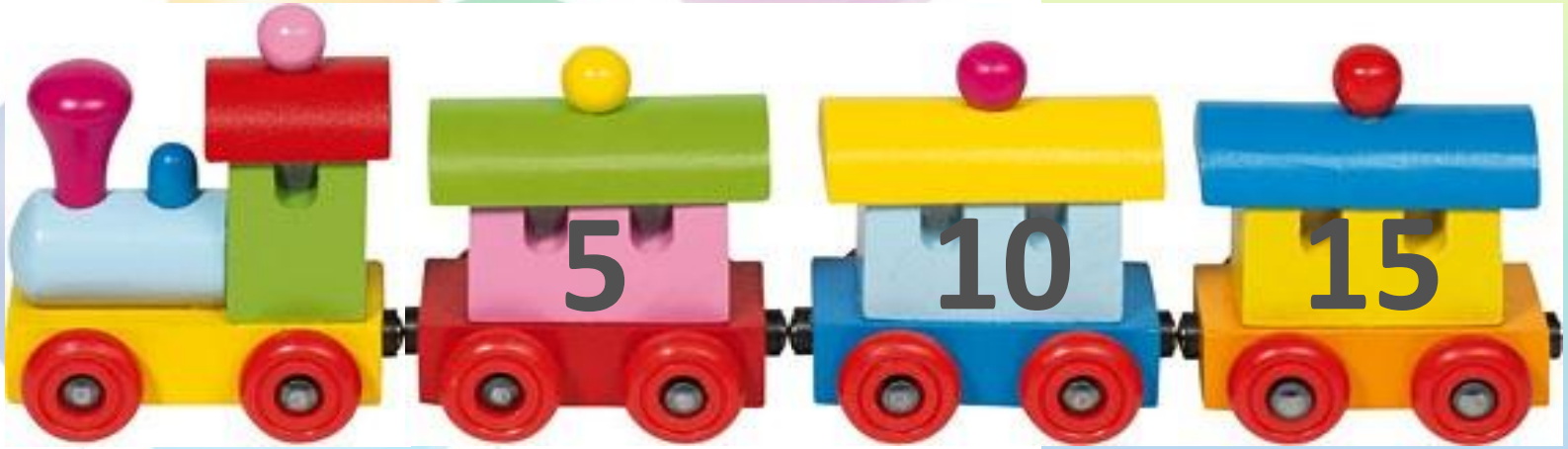

В первую машину погрузили половину шкафов, а во вторую - остальные 5. Сколько шкафов погрузили в две машины?

FokinaLida.75@mail.ru

Решите задачу:

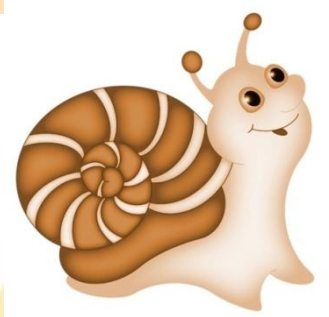

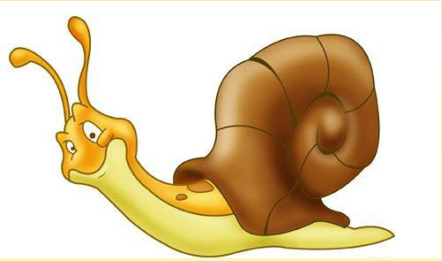

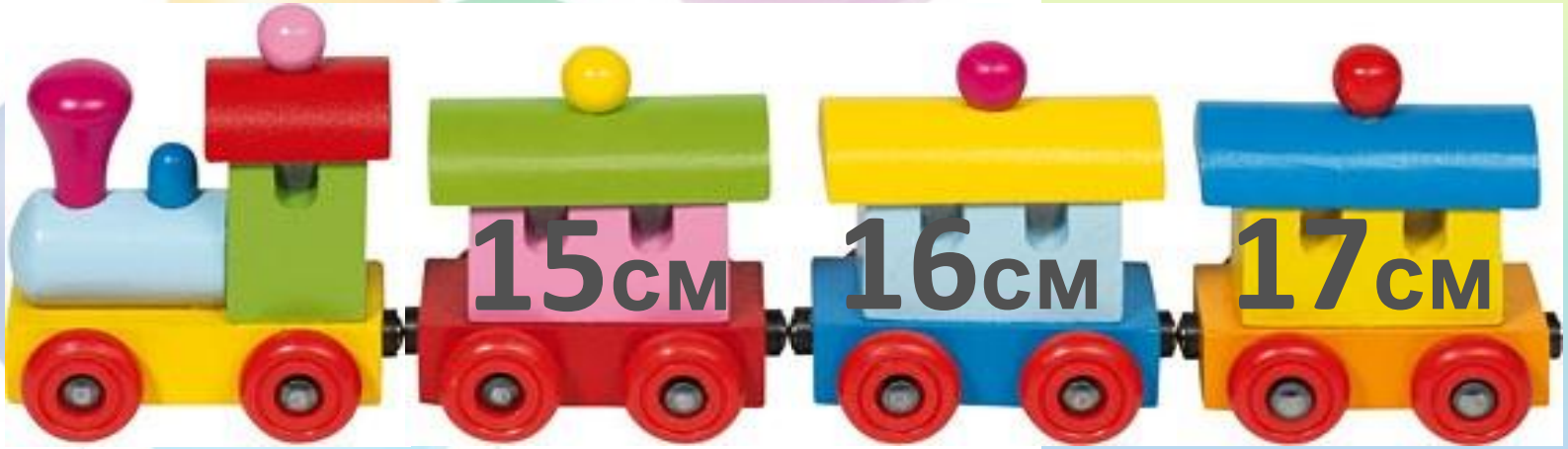

Две улитки ползут навстречу друг другу через тропинку. Одна проползла до встречи 9 см, а другая – 8 см. Какова ширина тропинки

FokinaLida.75@mail.ru

Решите задачу:

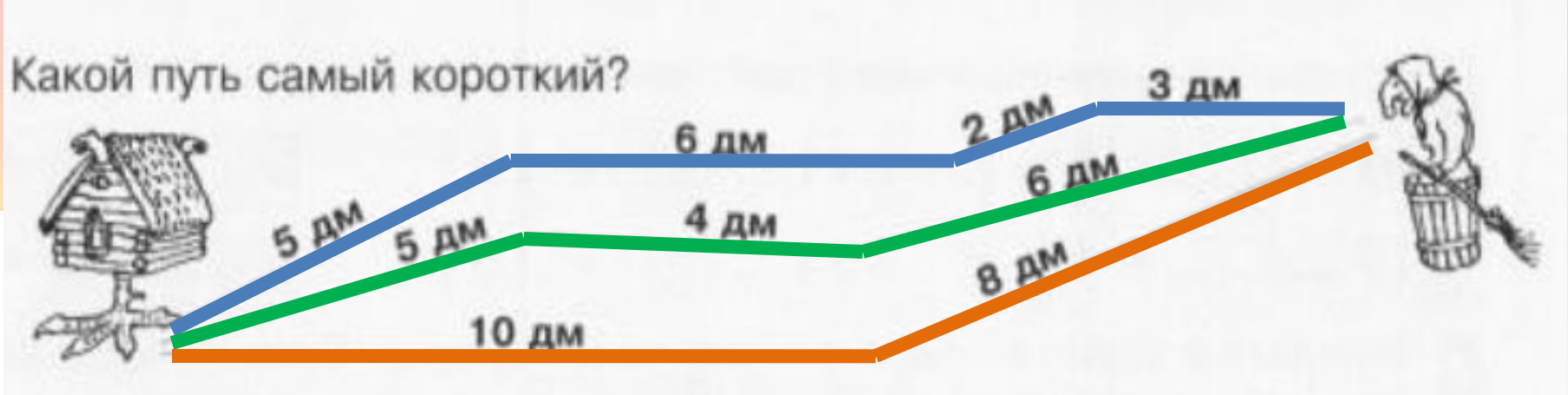

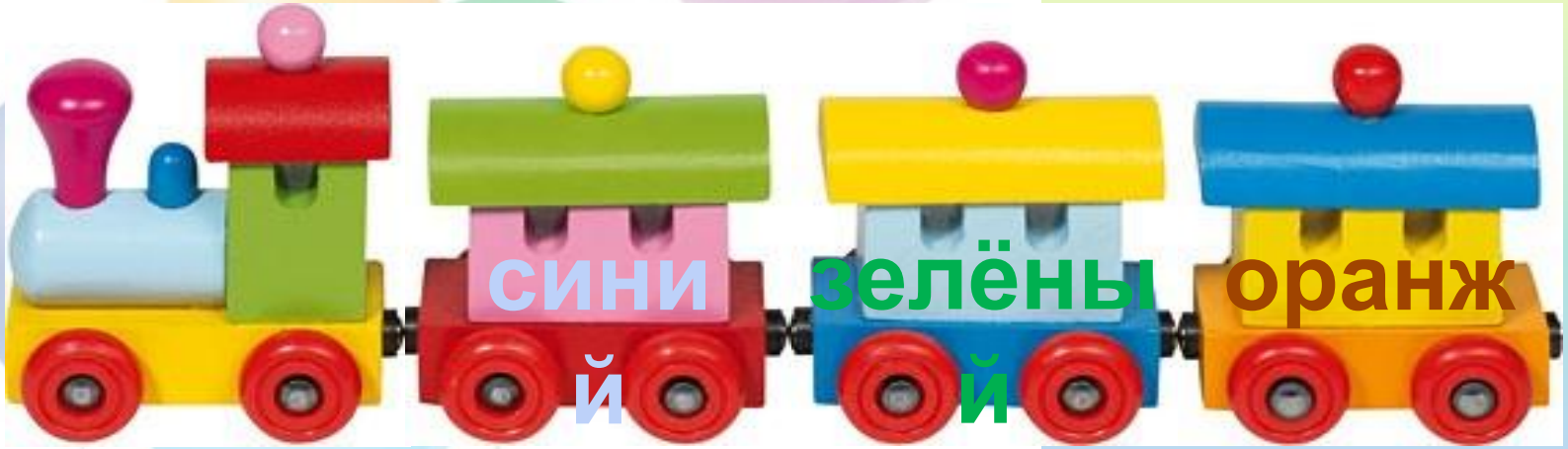

FokinaLida.75@mail.ru

Фигурки на рисунке обозначают цифры (одинаковыми фигурками обозначены одинаковые цифры). Какую цифру обозначает цветок?

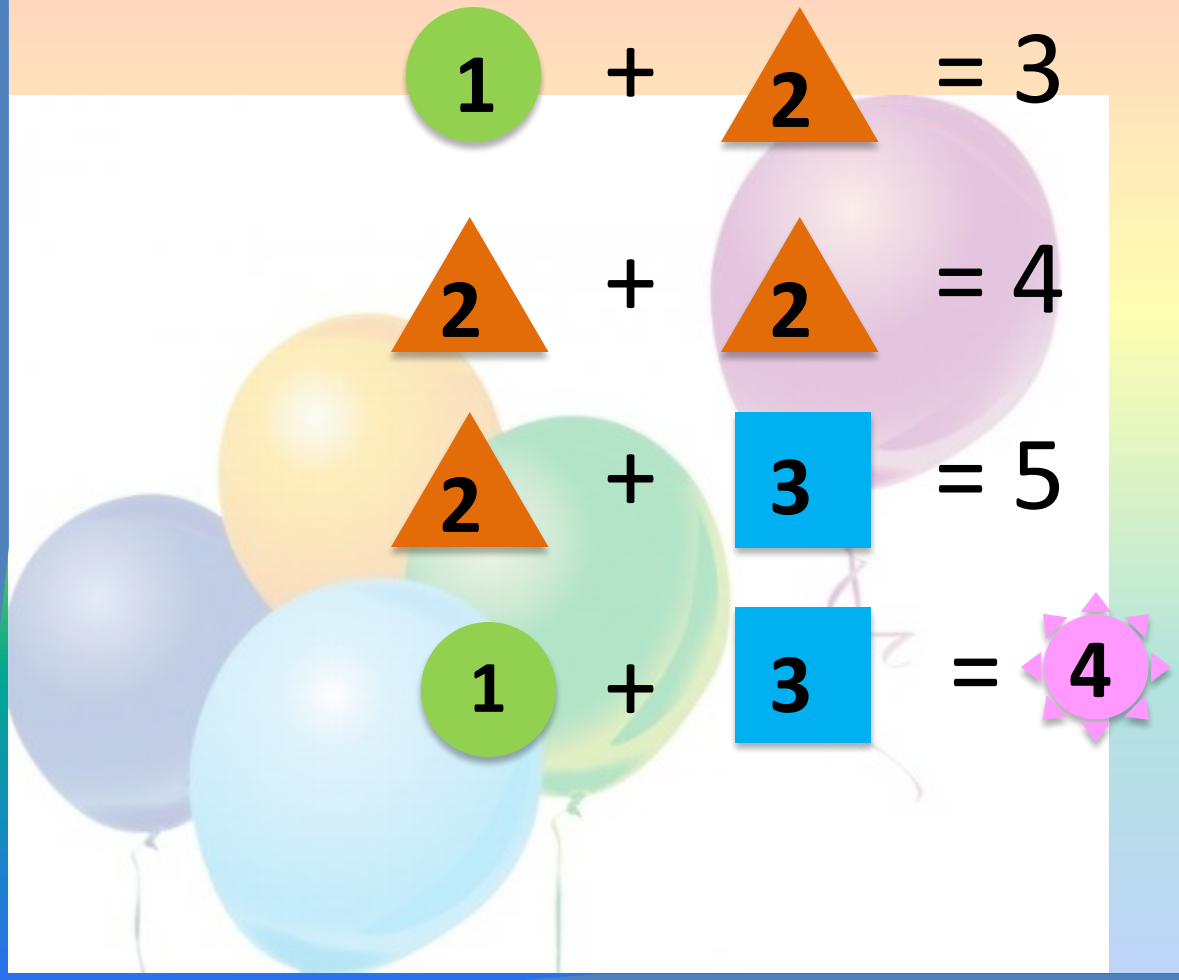

FokinaLida.75@mail.ru

ТАНГРАМ
ВЕРТОЛЁТ

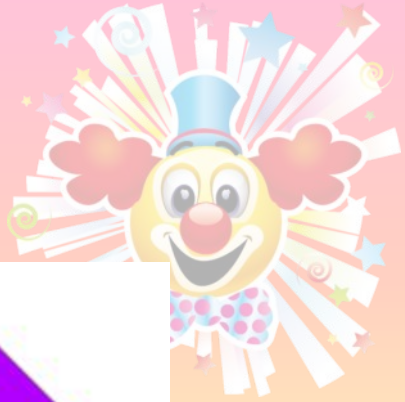

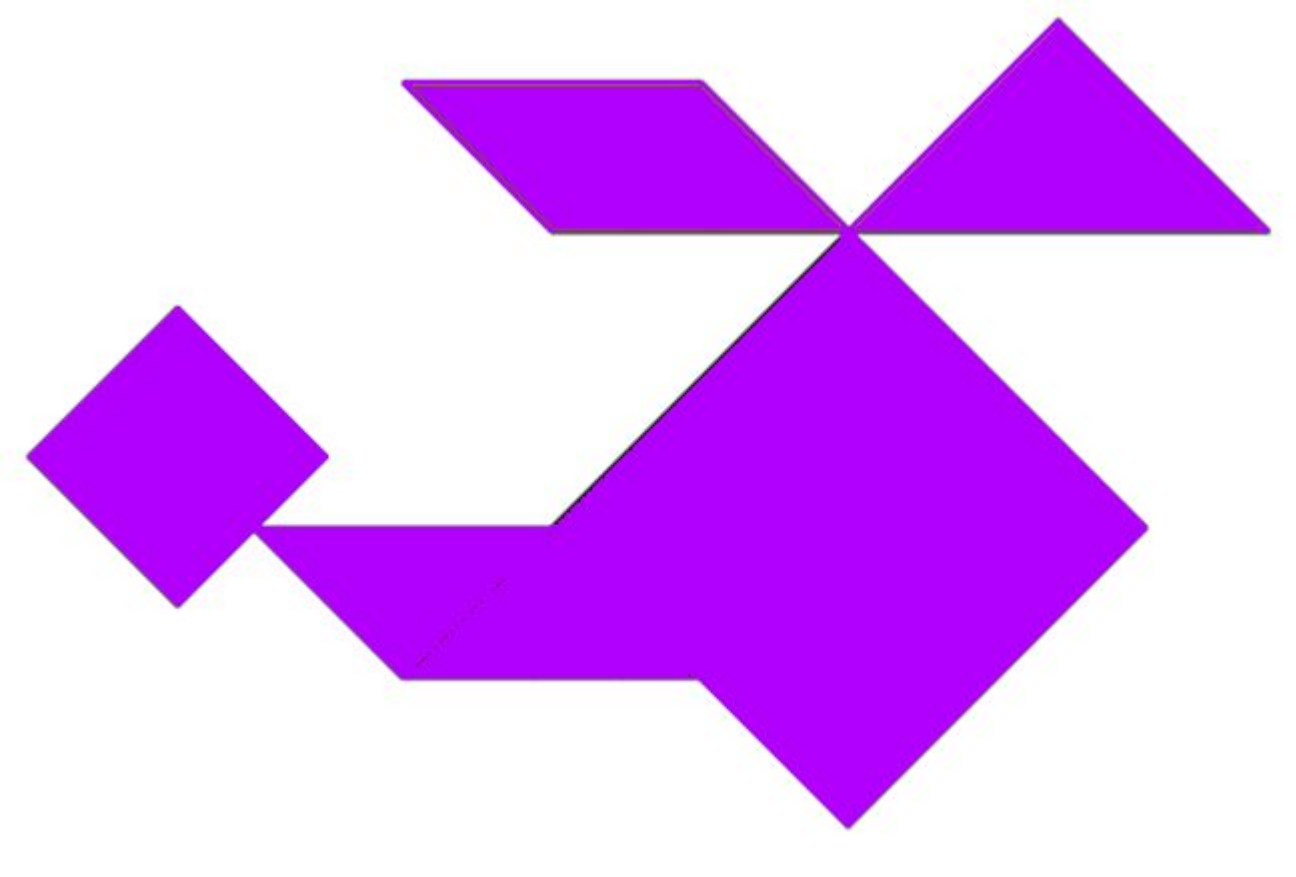

ОТВЕТ

FokinaLida.75@mail.ru

ТАНГРАМ РАКЕТА

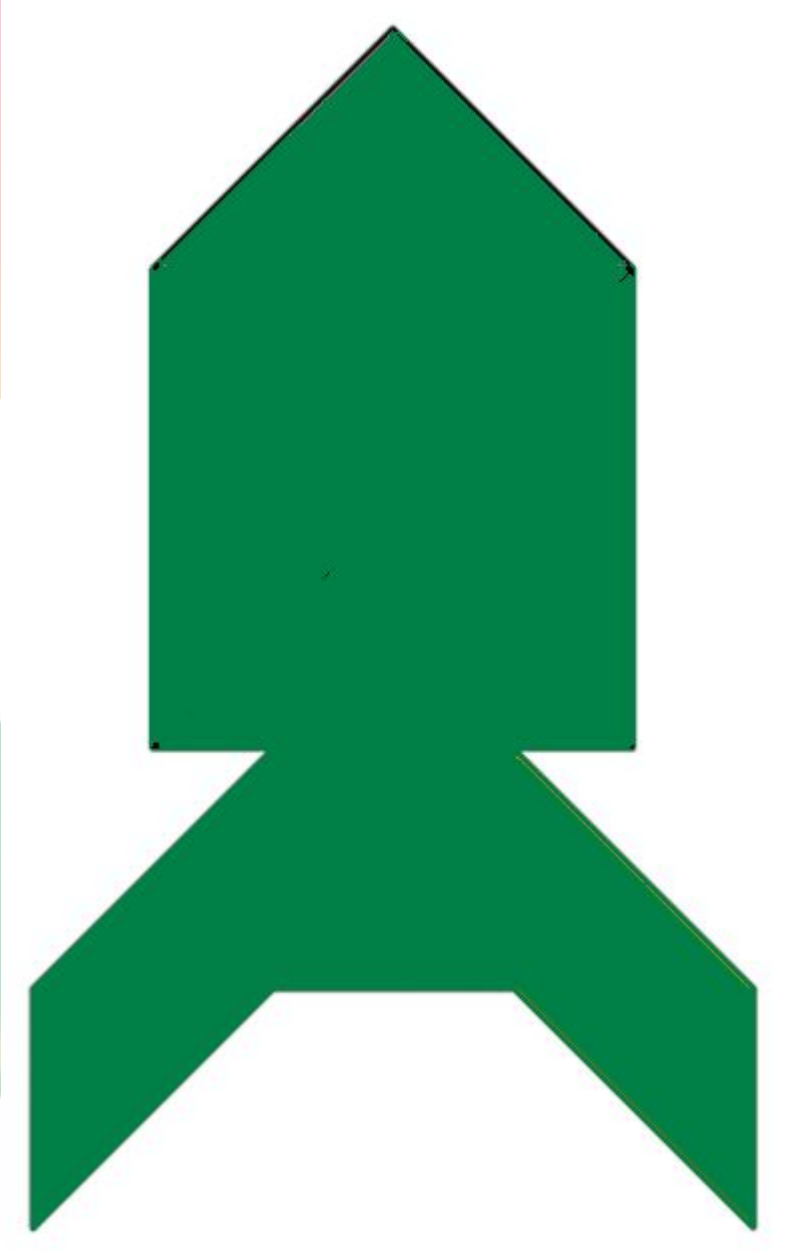

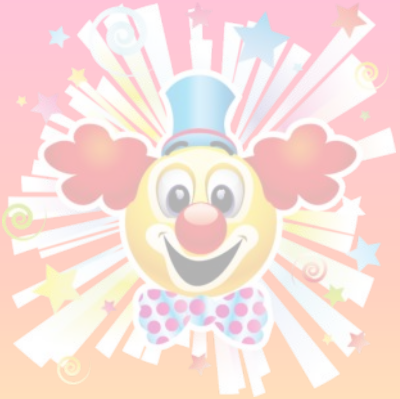

ОТВЕТ

FokinaLida.75@mail.ru

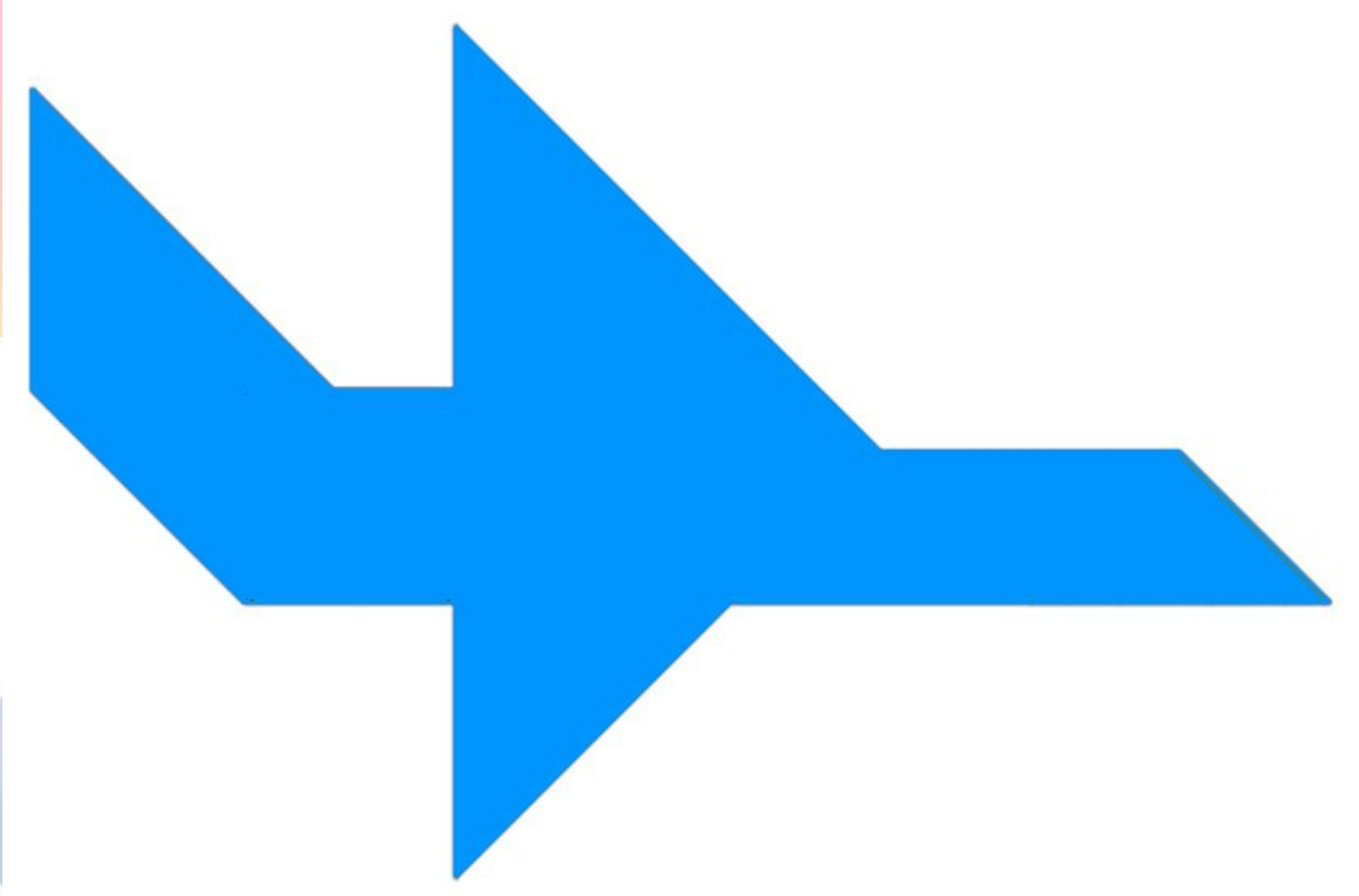

ОТВЕТ

FokinaLida.75@mail.ru

ГРАФИЧЕСКИЙ ДИКТАНТ

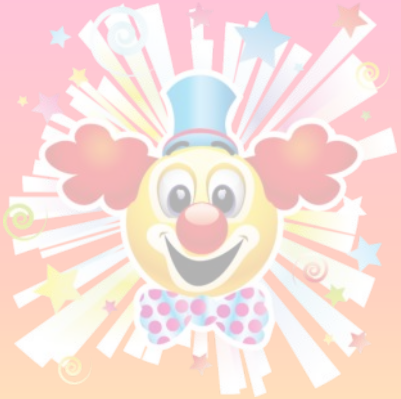

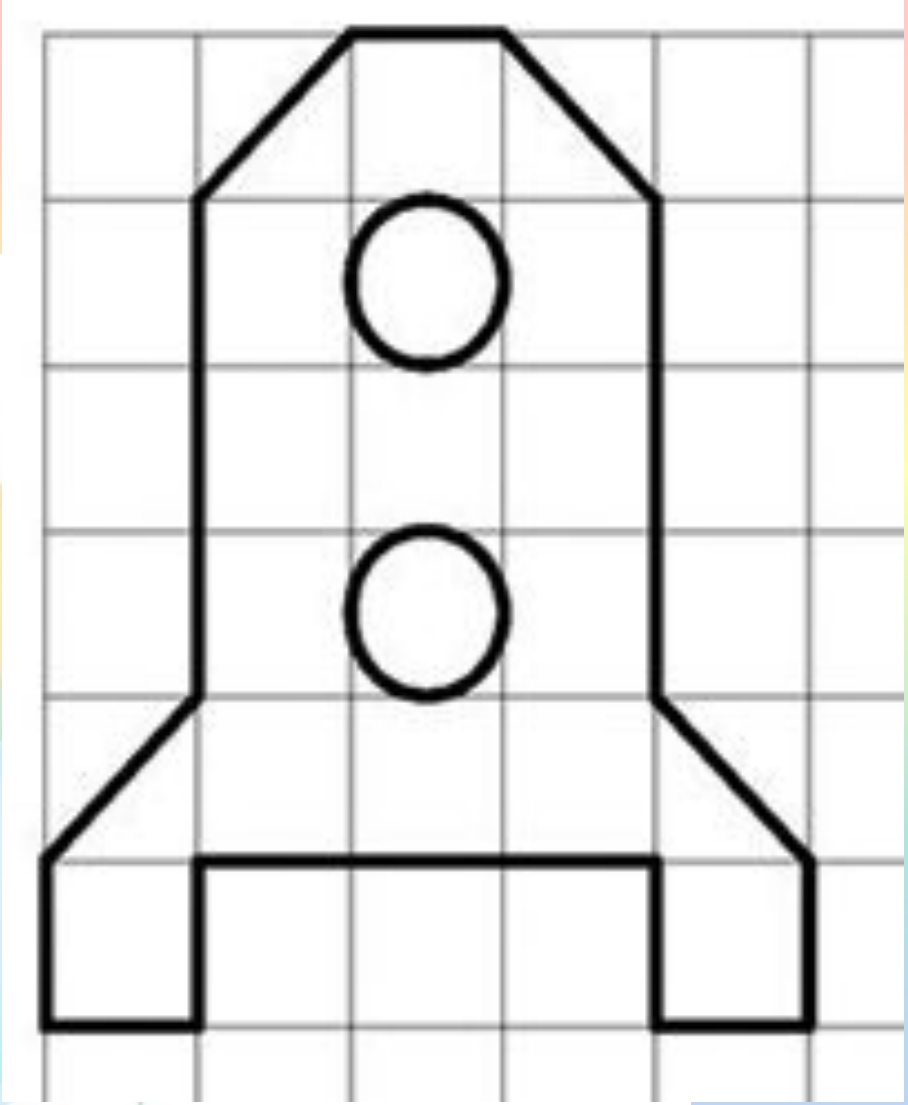

ОТВЕТ

FokinaLida.75@mail.ru