1 декабря.

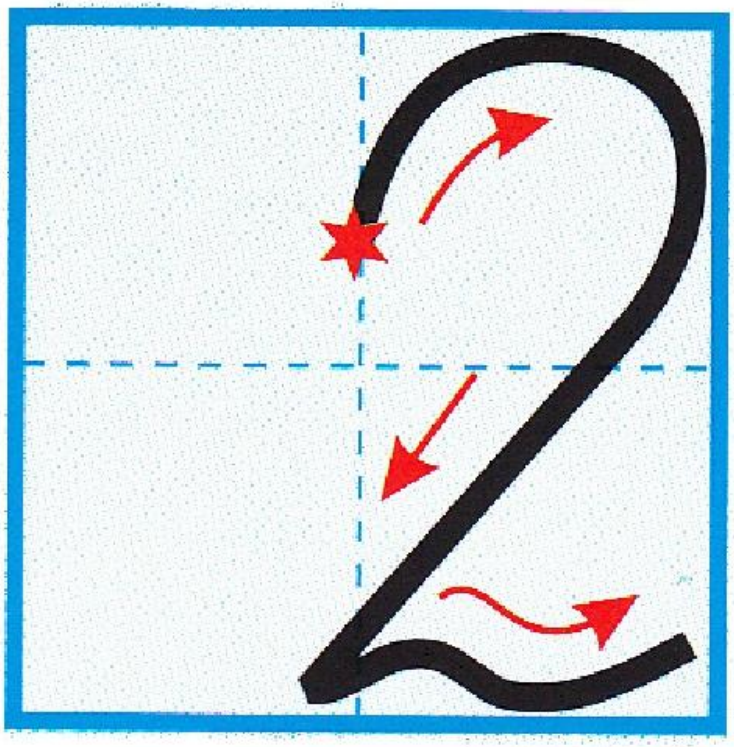

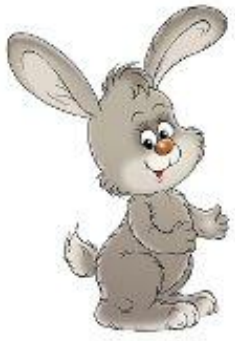

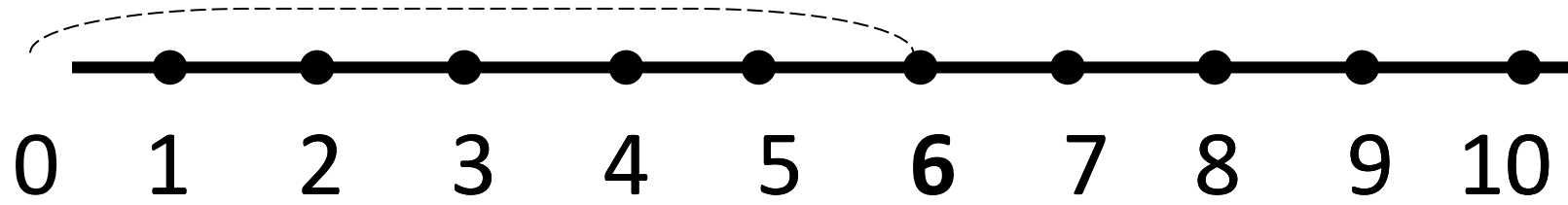

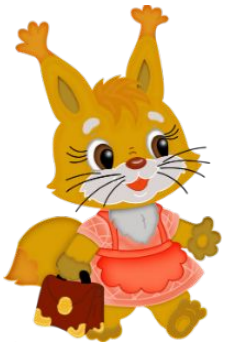

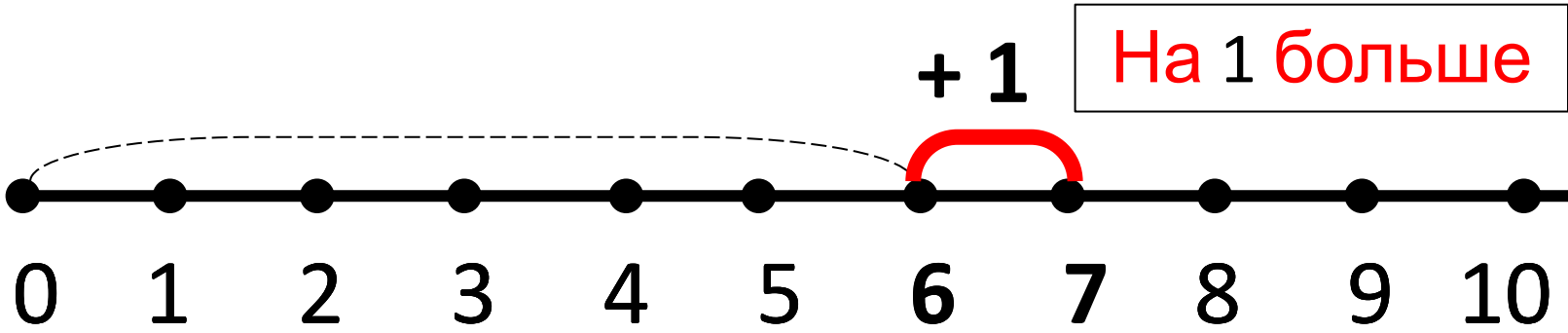

На 1 больше

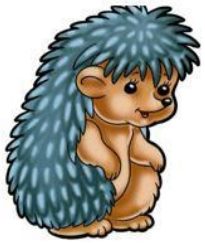

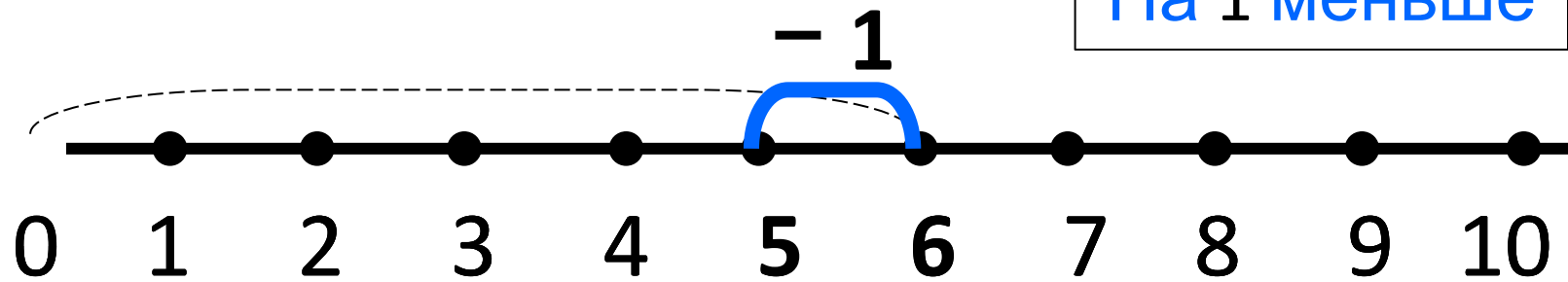

На 1 меньше

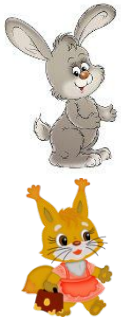

Зайцу до домика нужно сделать **6** шагов, а белочке – на **1** шаг больше. Сколько шагов до домика нужно сделать белочке?

Решение. 6 + 1 = 7 (ш.)

Ответ. 7 шагов.

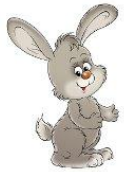

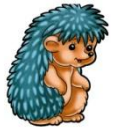

Зайцу до домика нужно сделать **6** шагов, а ёжику – на **1** шаг меньше. Сколько шагов до домика нужно сделать ёжику?

Решение. 6 - 1 = 5 (ш.)

Ответ. 5 шагов.

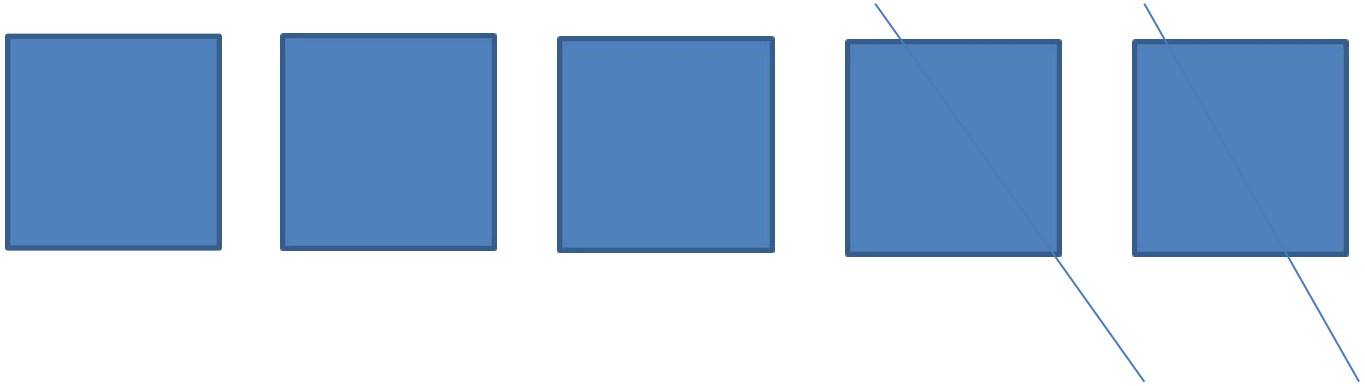

5-2=3 (к.)

Ответ: 3 к.

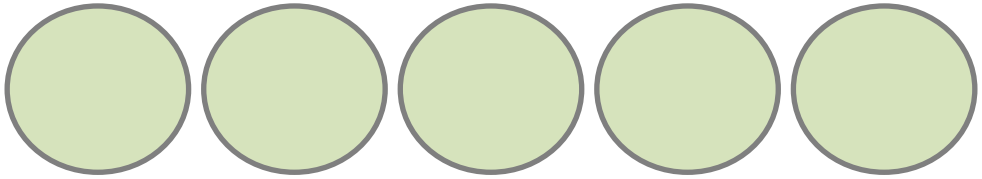

На **1** больше – эт

ж .

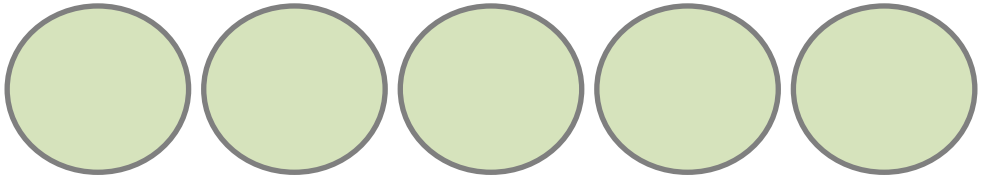

На **2** больше – эт

ж .

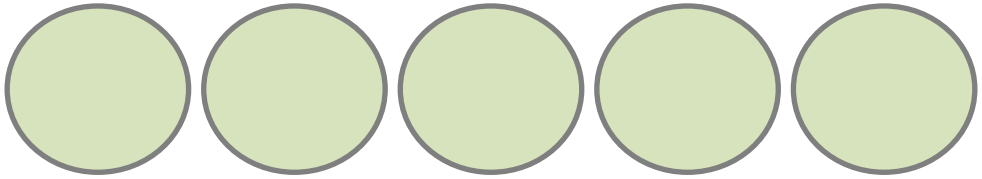

На **4** больше – эт

ж .

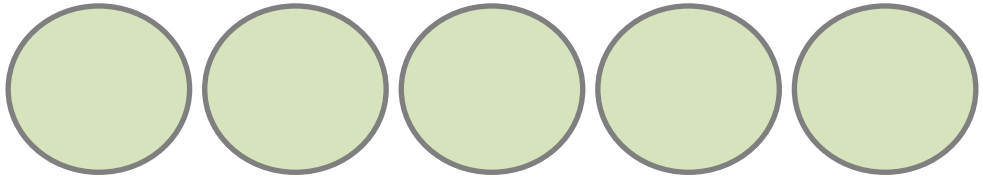

На **1** меньше – э

же .

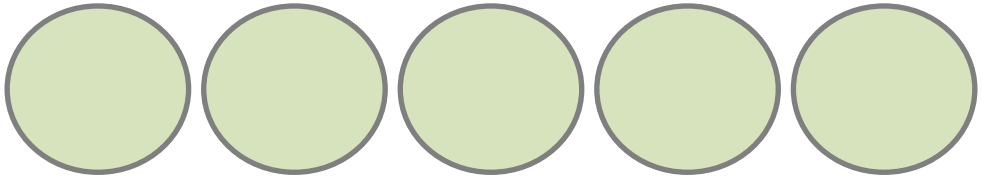

На **2** меньше – э

ж .

На **3** меньше – э

ж .

Соня вымыла **6** чашек, а Маша – на **2** чашки больше. Сколько чашек вымыла Маша?

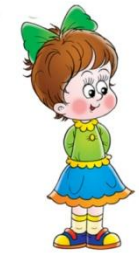

С

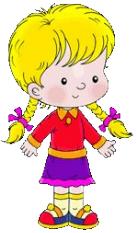

М.

Решение. 6 + 2 = 8 (ч.)

Ответ. 8 чашек.

Витя нашёл **6** грибов, а Коля – на **2** гриба меньше. Сколько грибов нашёл Коля?

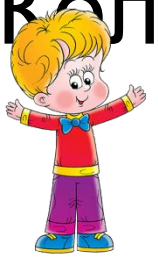

В

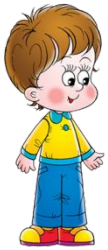

К

Решение. 6 - 2 = 4 (гр.)

Ответ. 4 гриба.

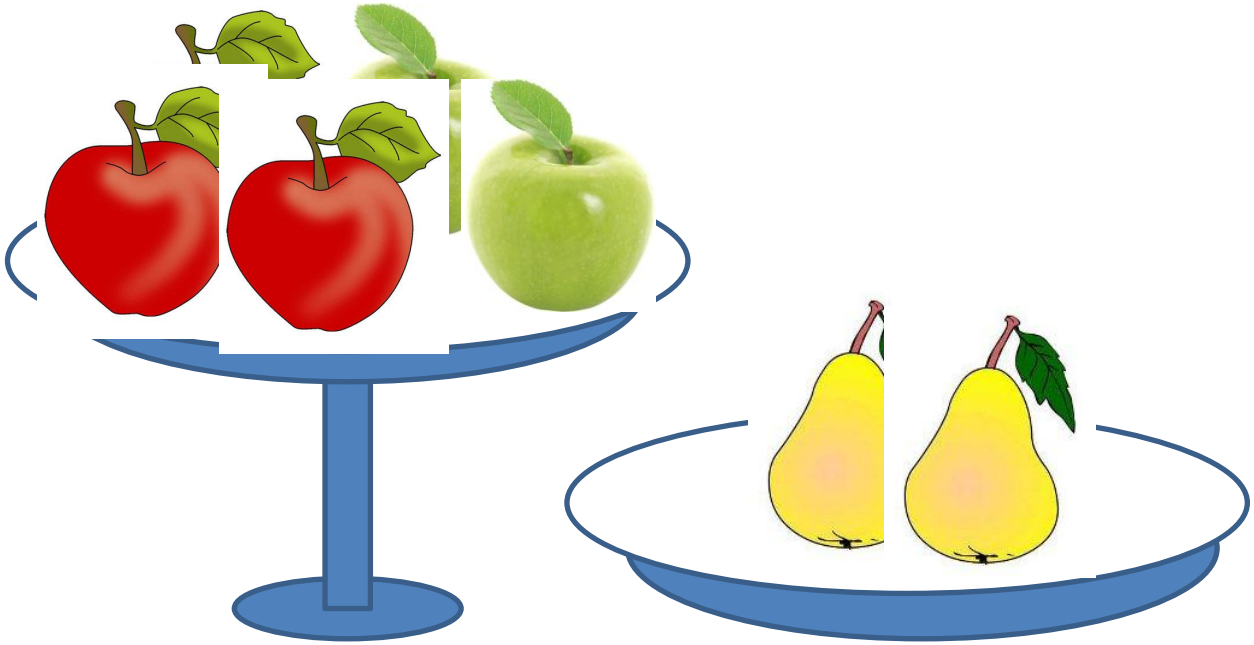

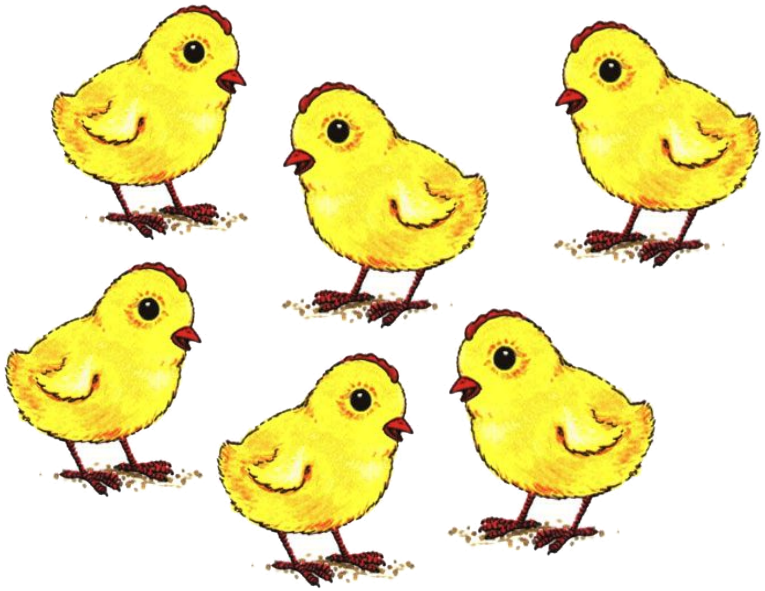

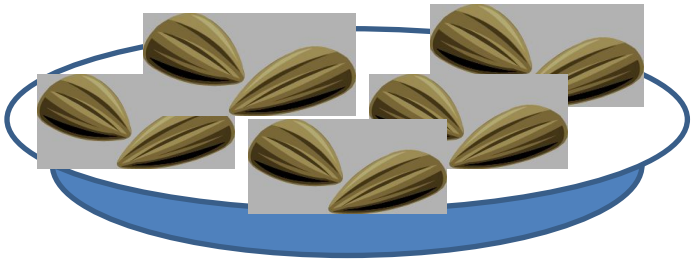

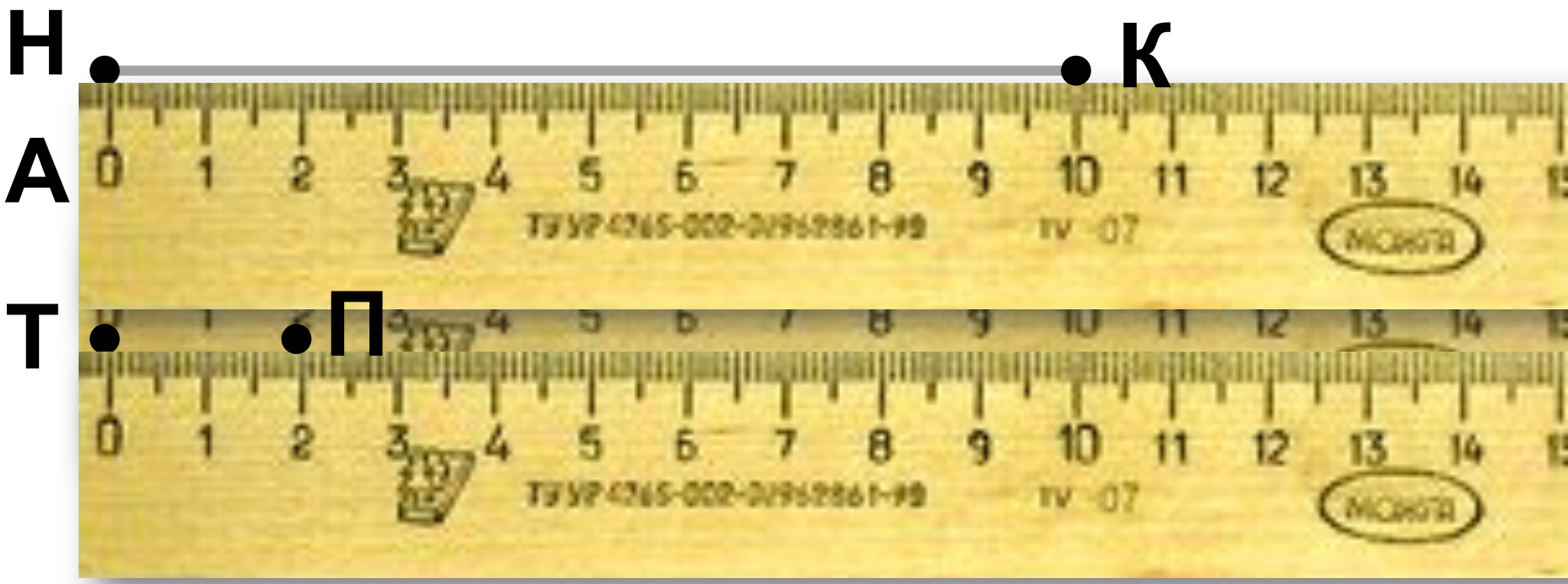
Н
К
А
Т
П

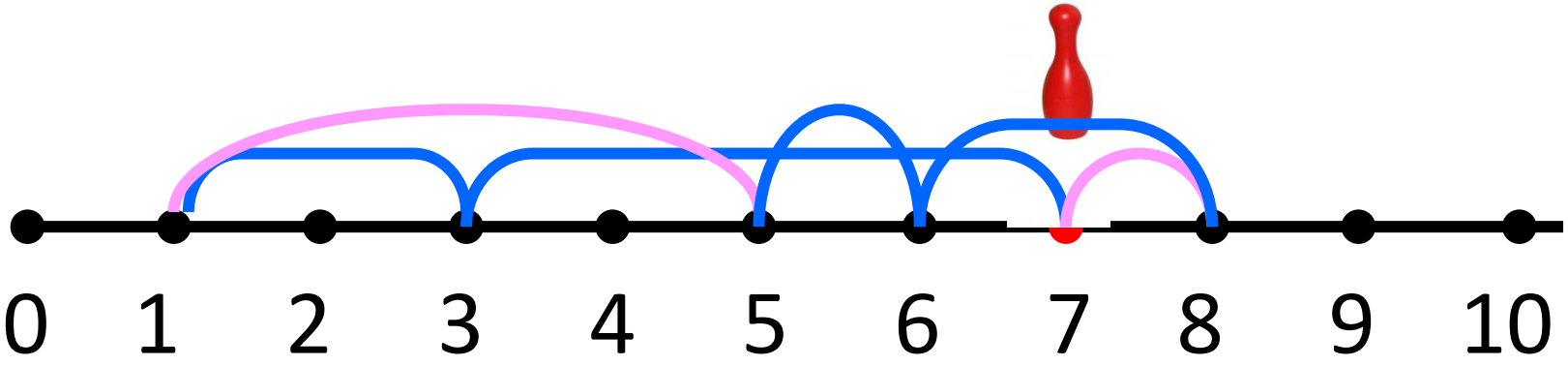

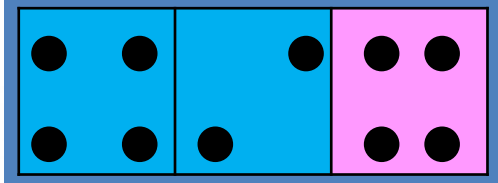	7	−	4	−	2	+	4	=	5
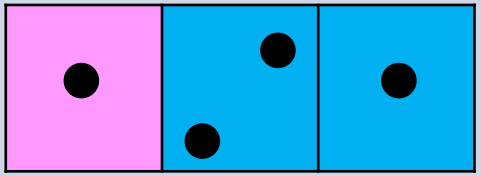	7	+	1	−	2	−	1	=	
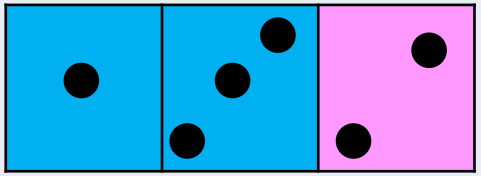	7							=	
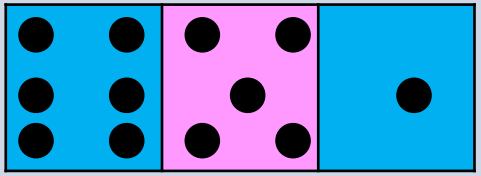	7							=	

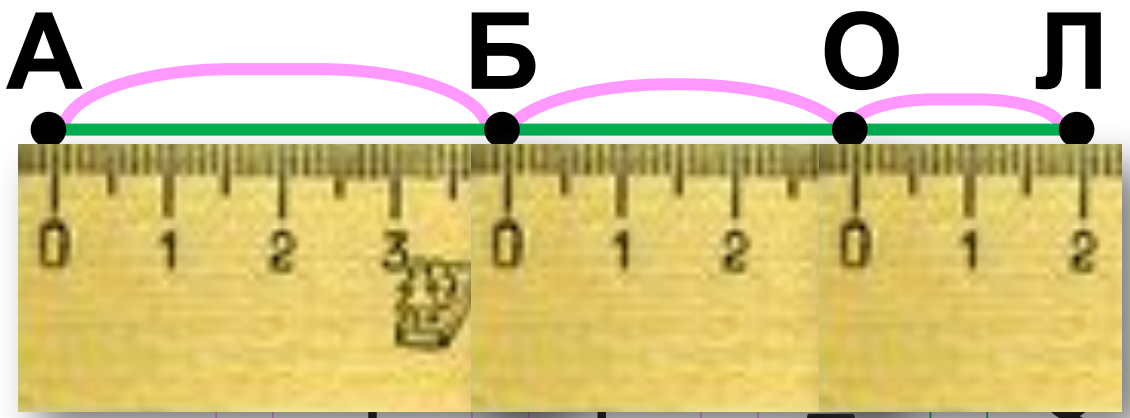

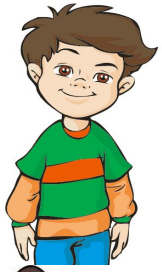

Витя □ + □ + □ = □ 8 см

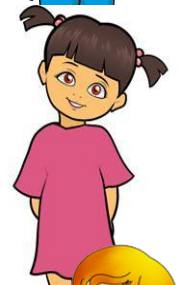

Катя □ + □ + □ = □ 9 см

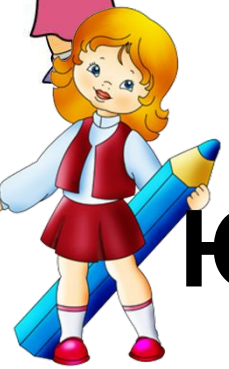

Юля □ + □ + □ = □ 10 см