Числа от 1 до 5. Состав числа 5

Счет «цепочкой» в прямом и обратном направлении

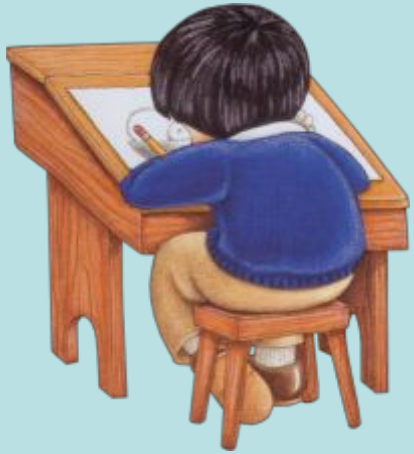

Прямой счёт

Обратный счёт

1	2	3	4	5	6	7	8	9	10

предыдущее

последующее

Состав чисел

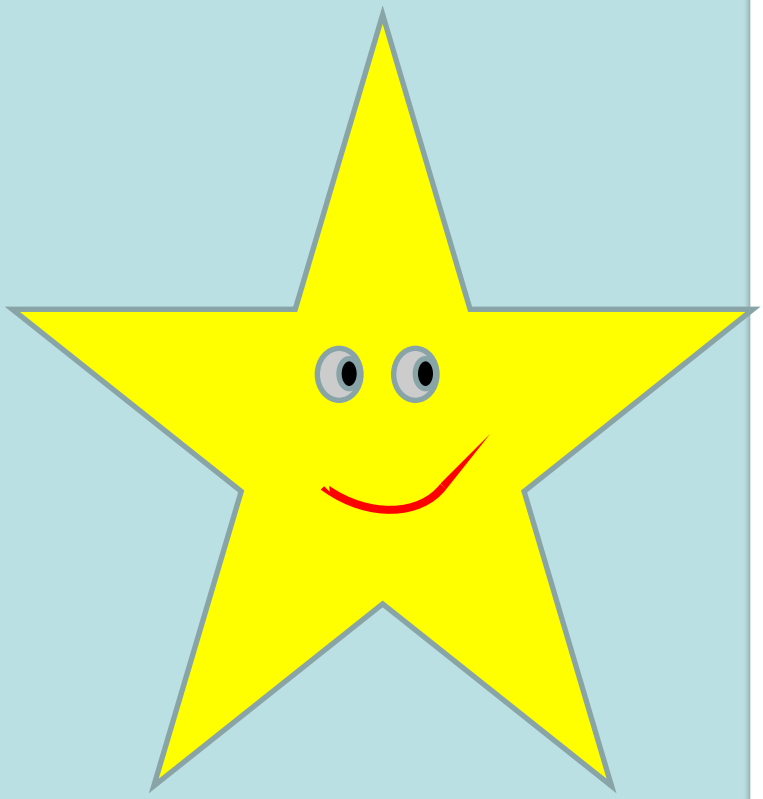

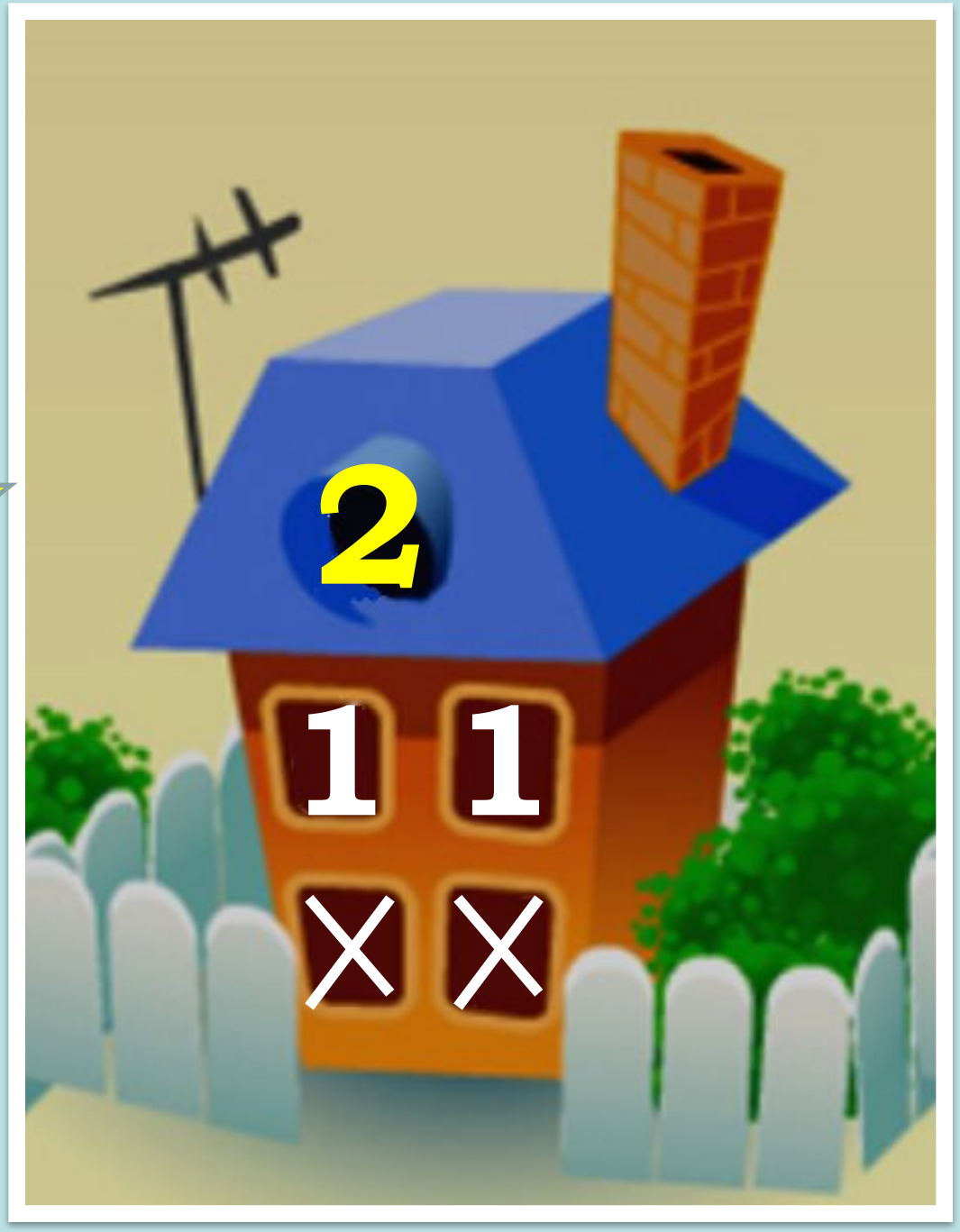
2
1 1

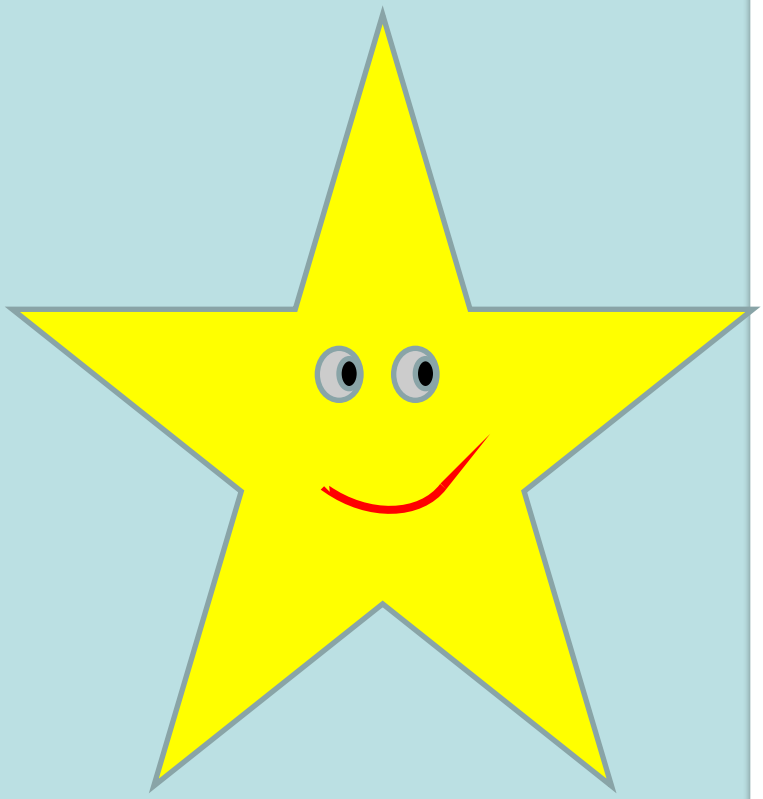

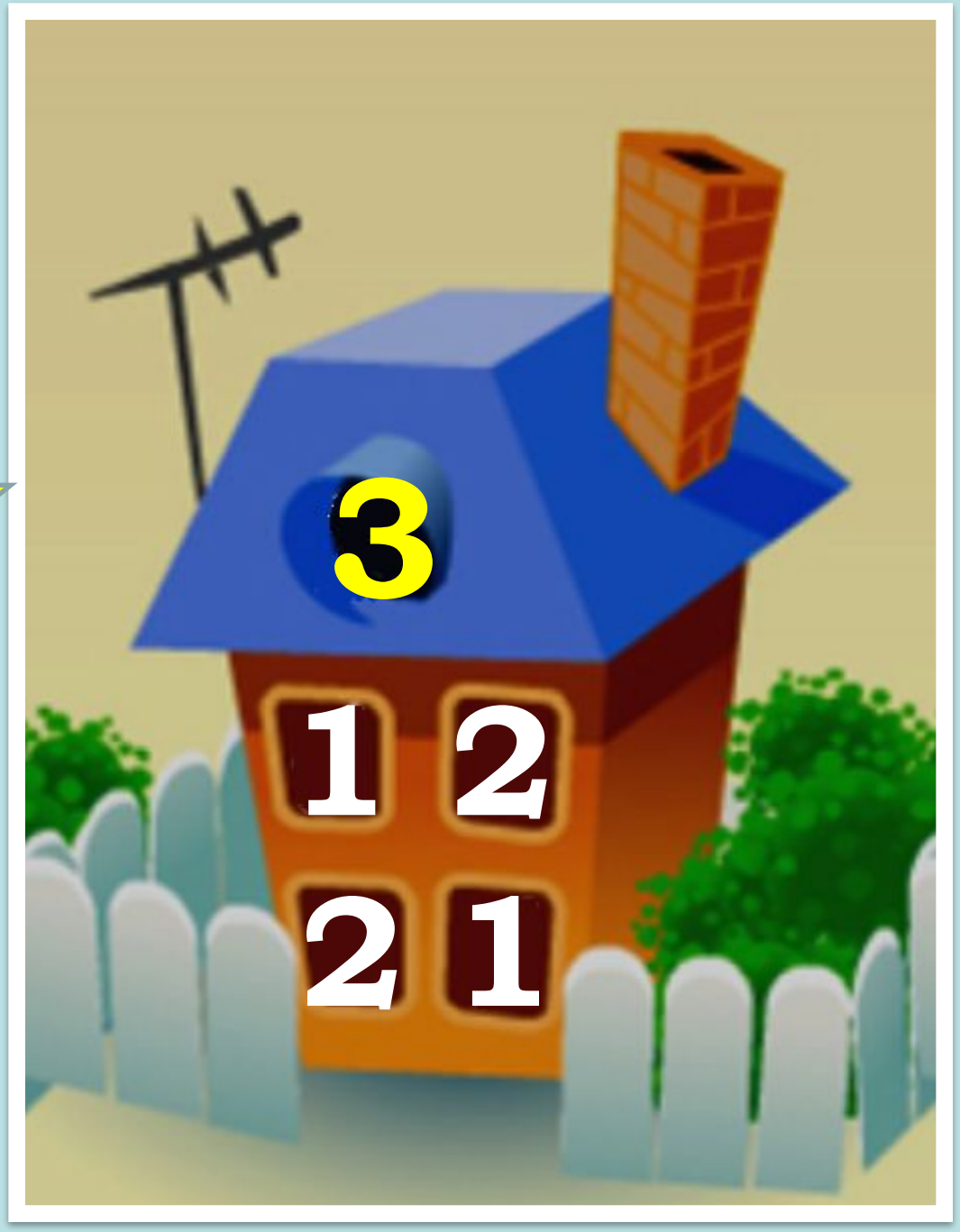
3
1 2
2 1

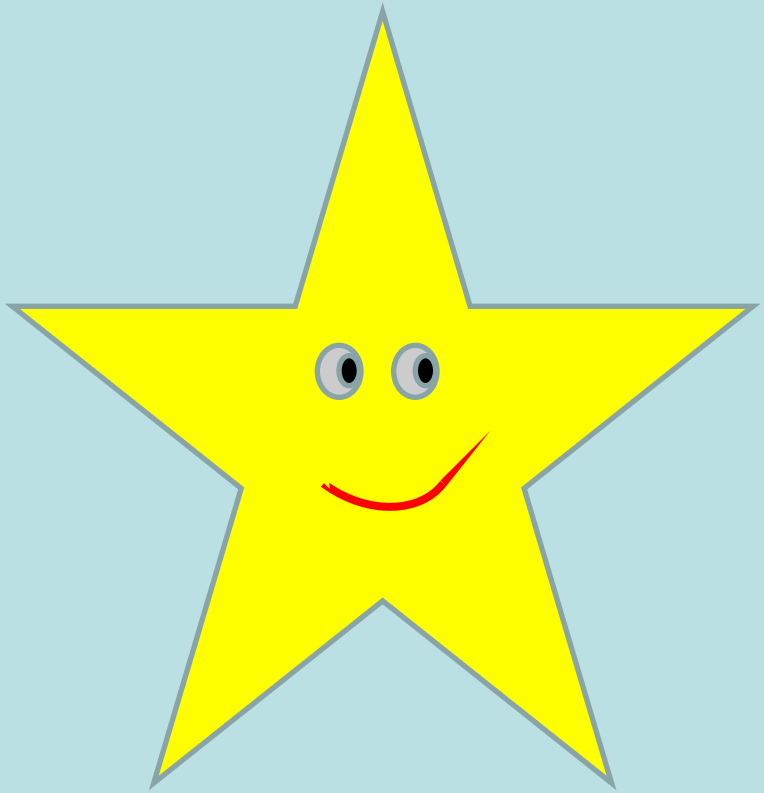

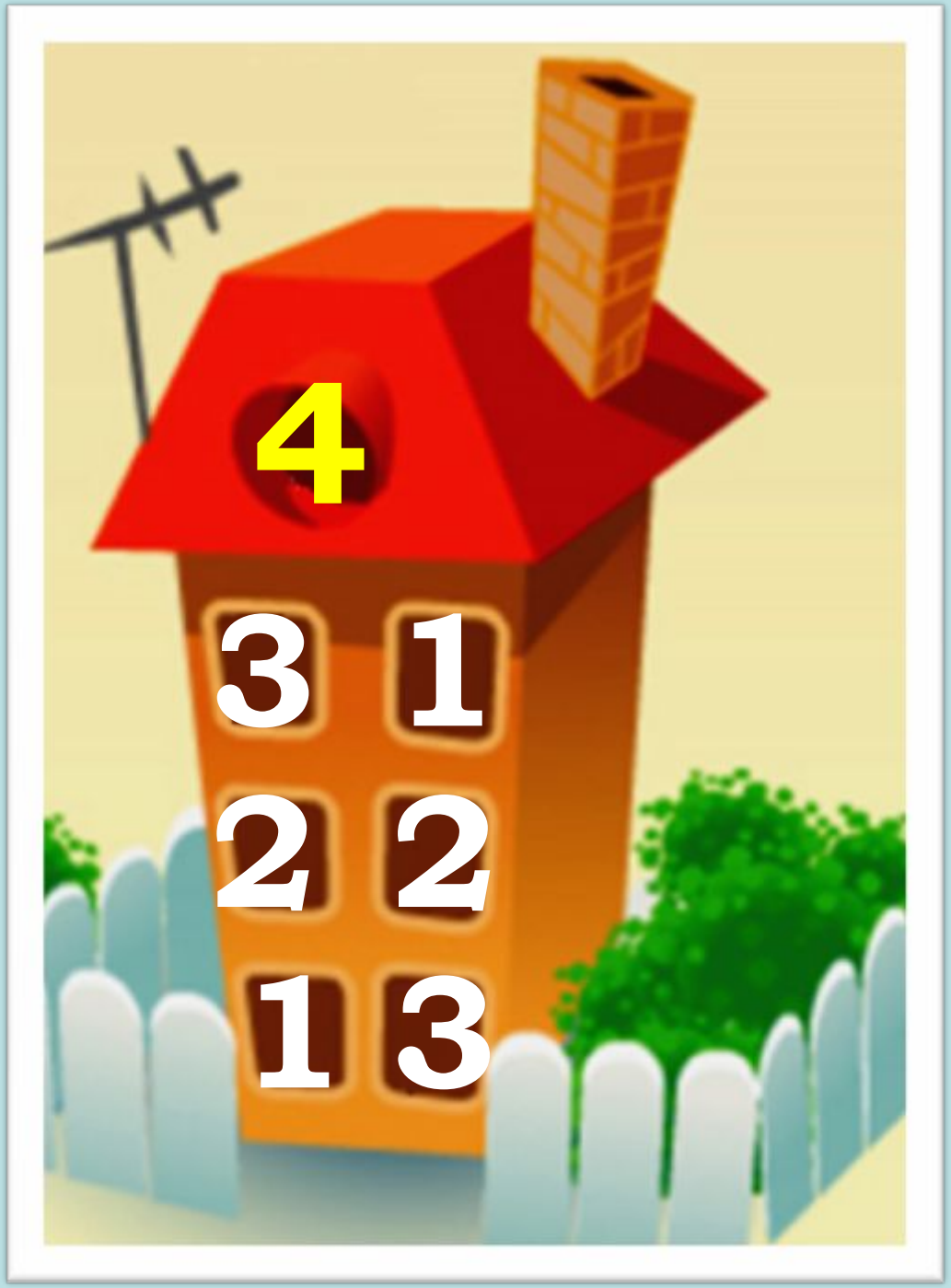

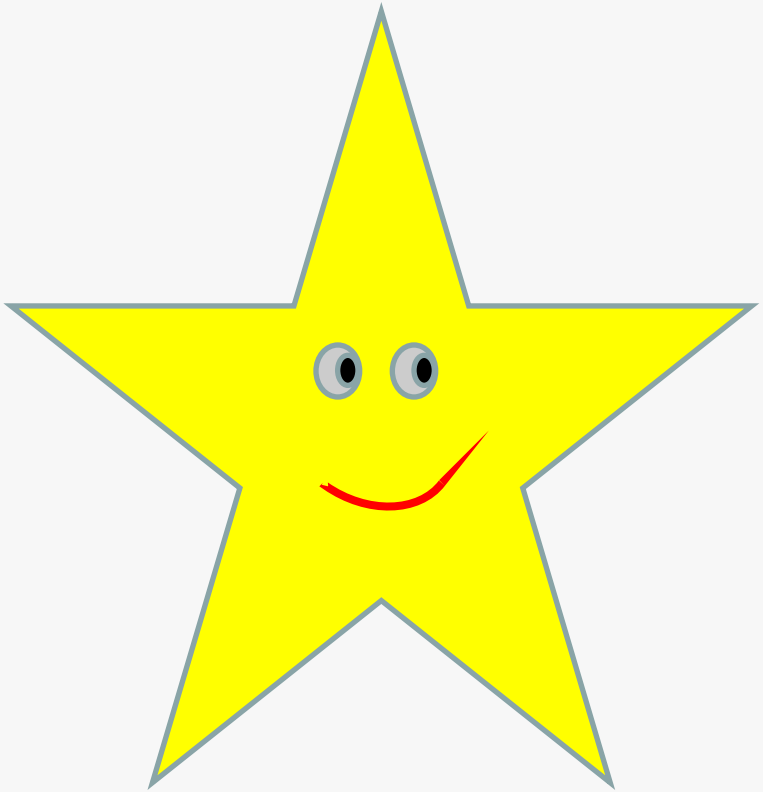

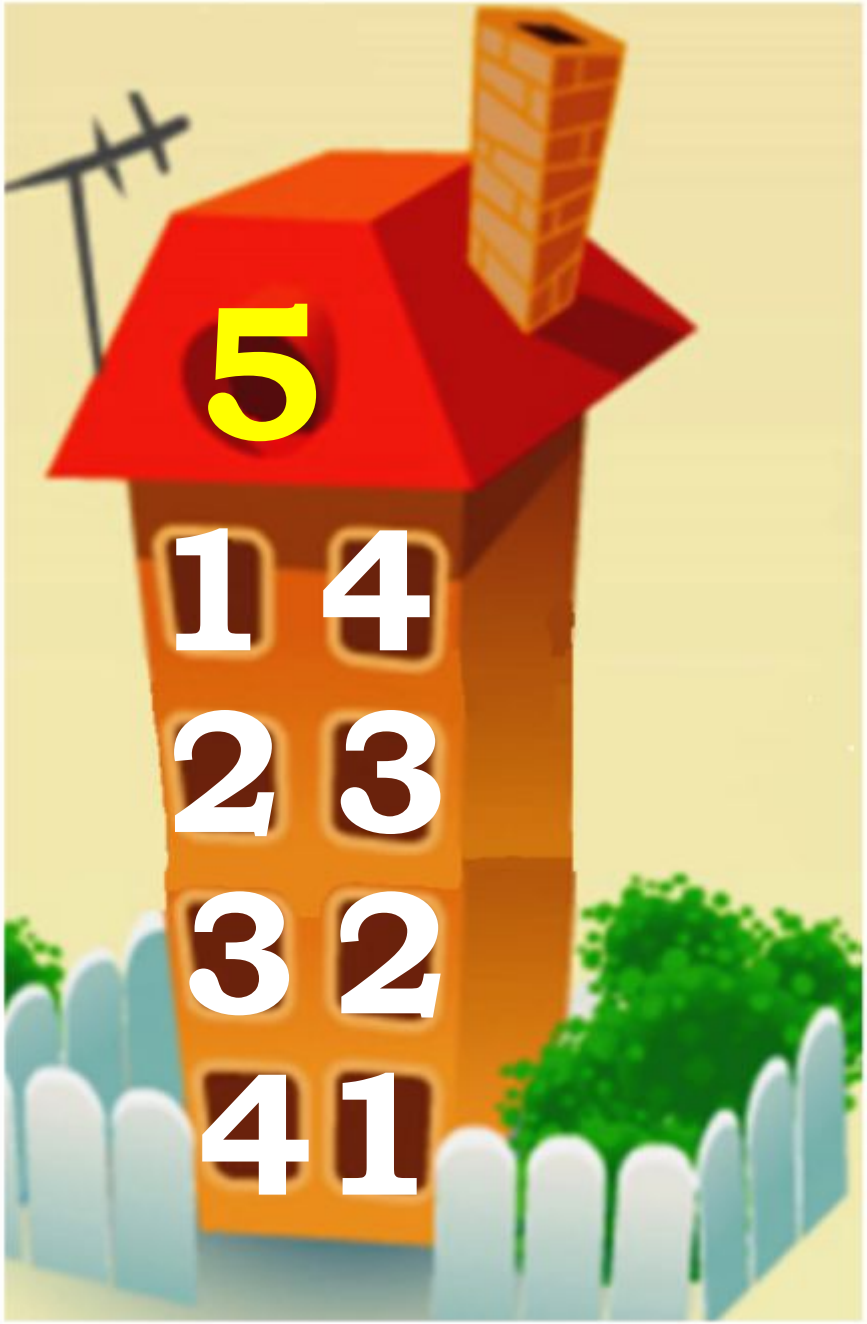

4
3 1
2 2
1 3

5
1 4
2 3
3 2
4 1

Какие карточки перевёрнуты?

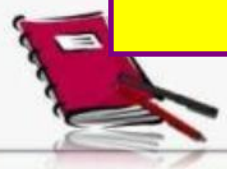

4 + = 5 4 – = 3

1 1

4 – = 2 2 1 = 3

2 + +

2 3 = 5 5 1 = 4

+ -

Сравнение предмет

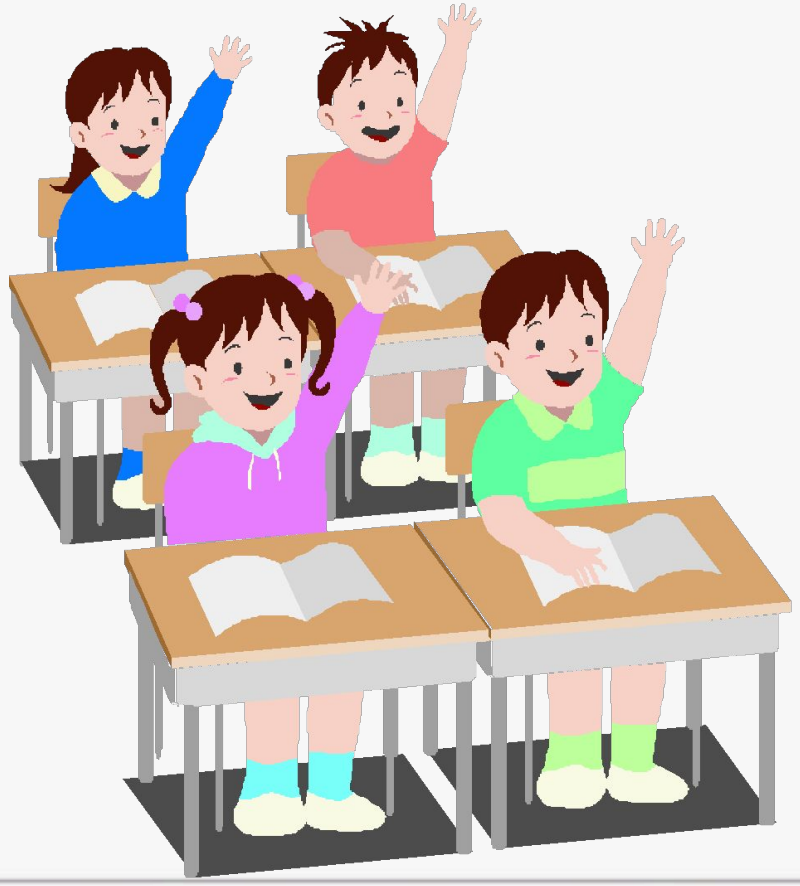

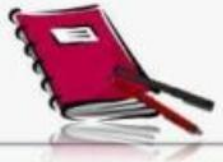

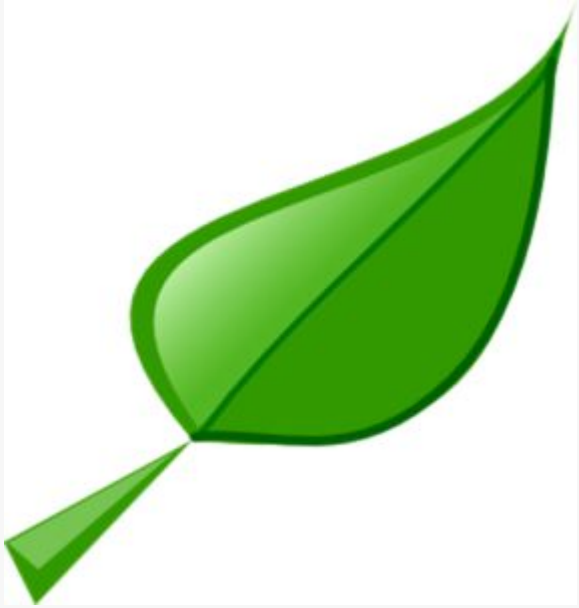

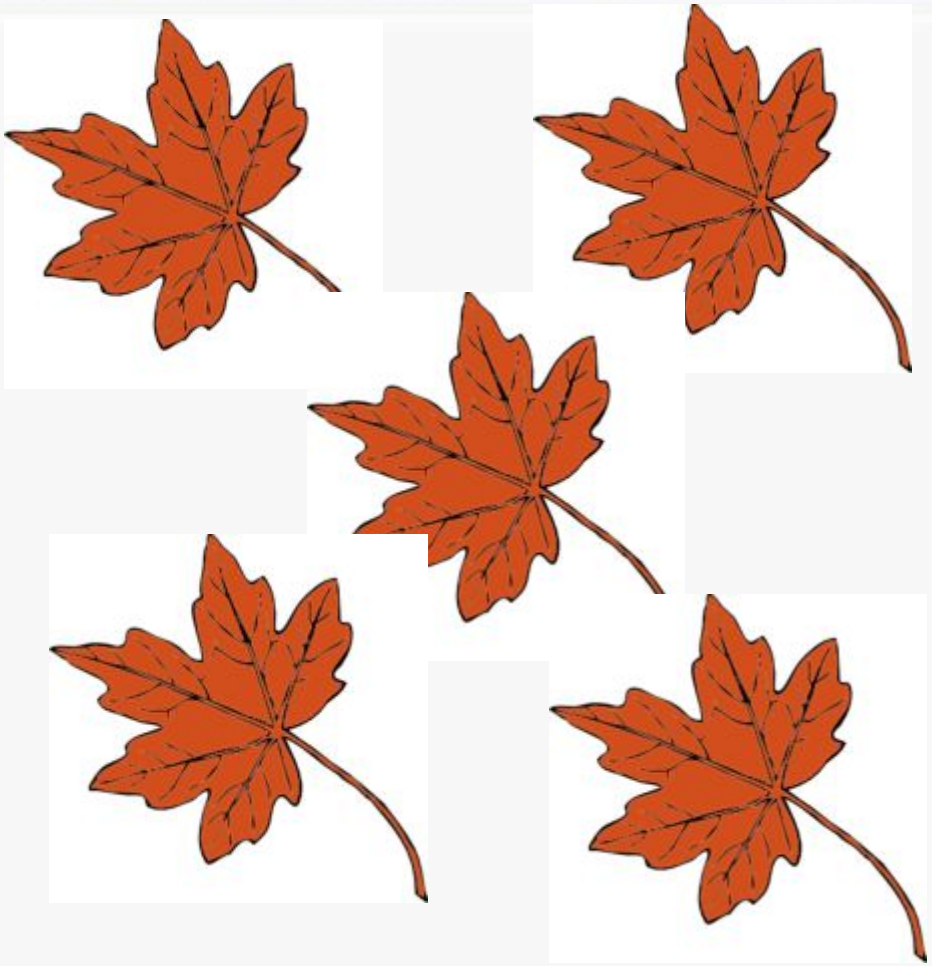

$1 < 5$

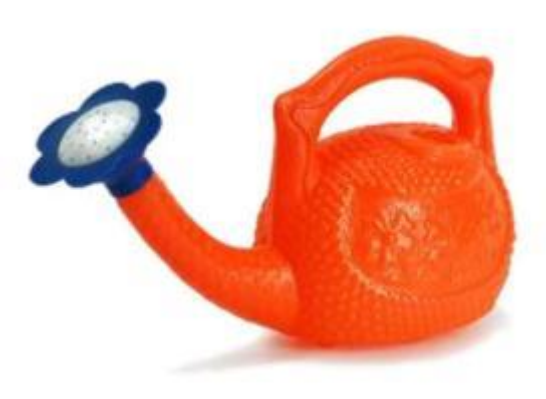

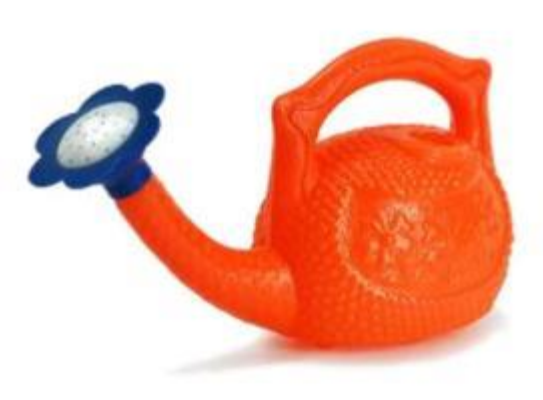

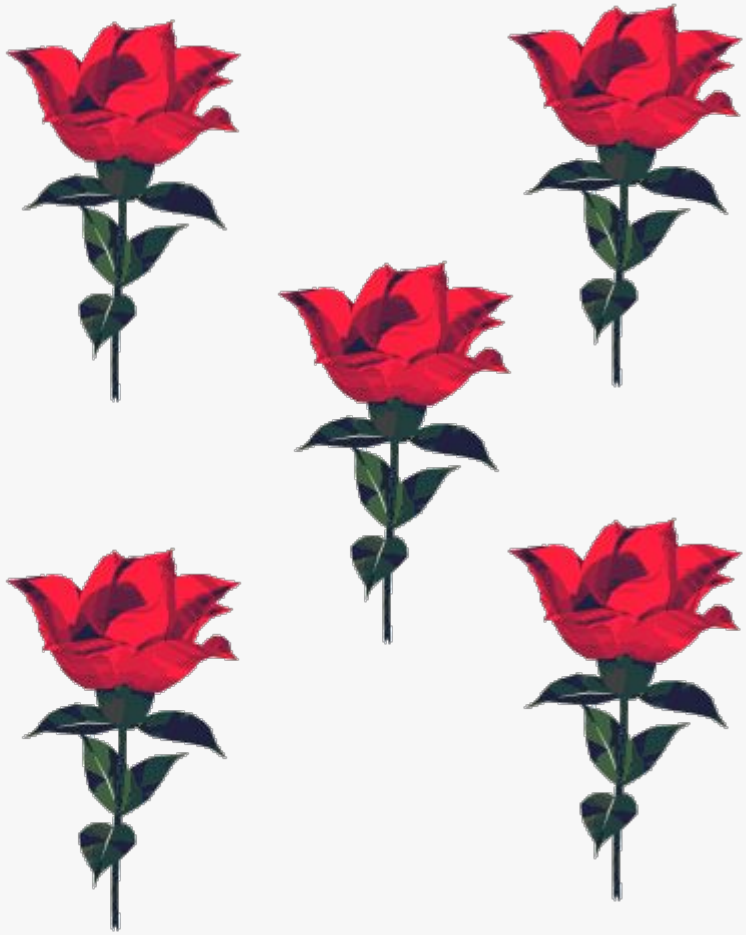

2 < 5

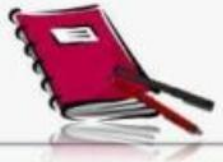

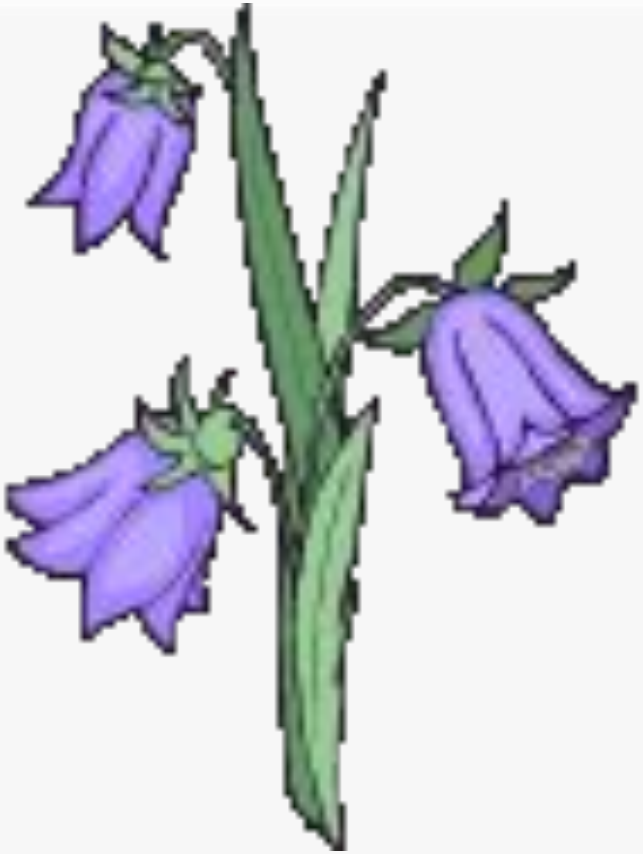

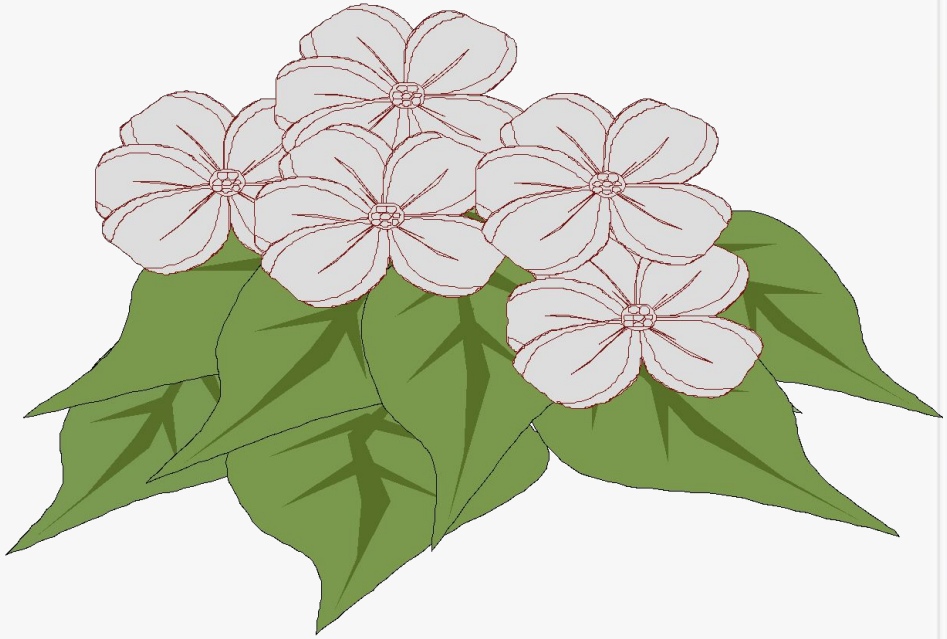

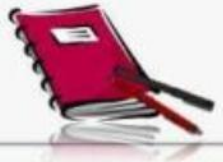

3 < 5

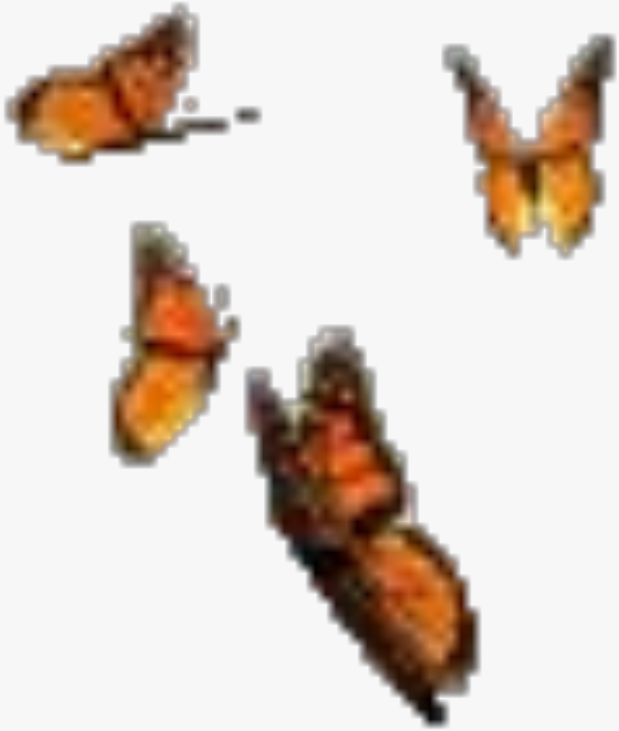

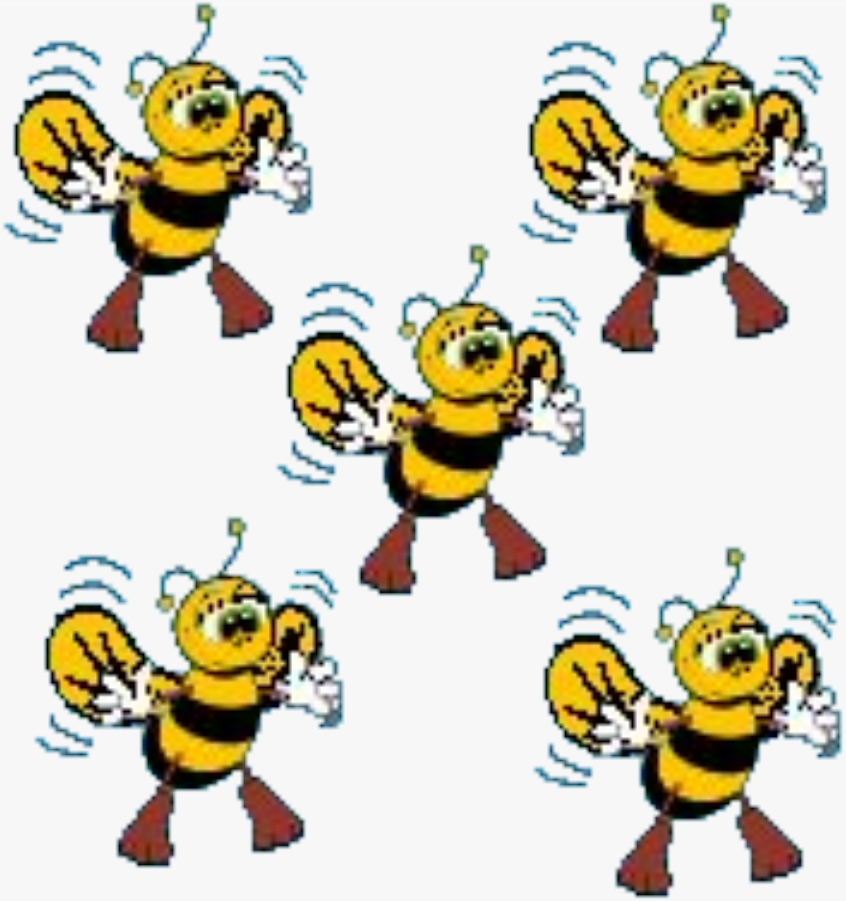

$4 < 5$

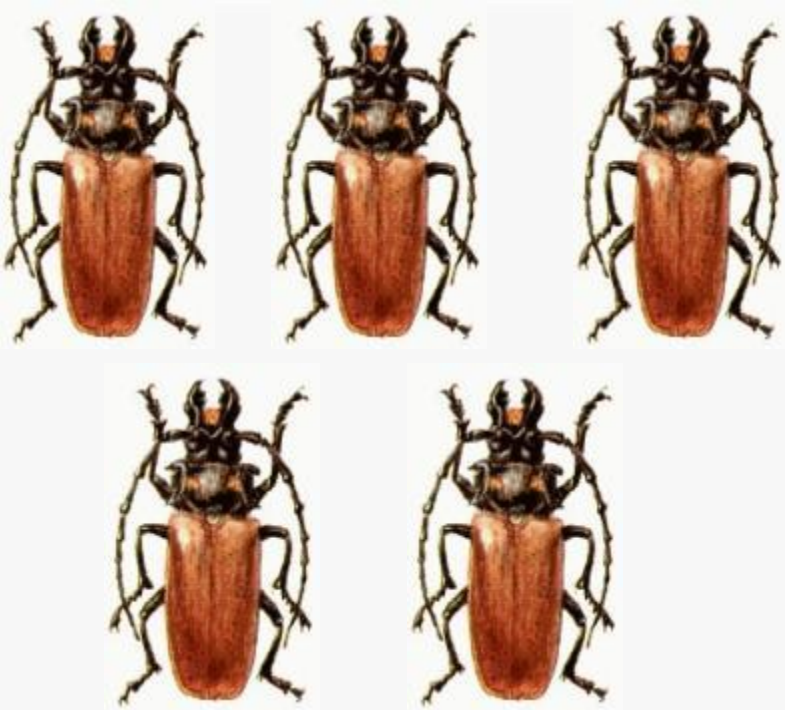

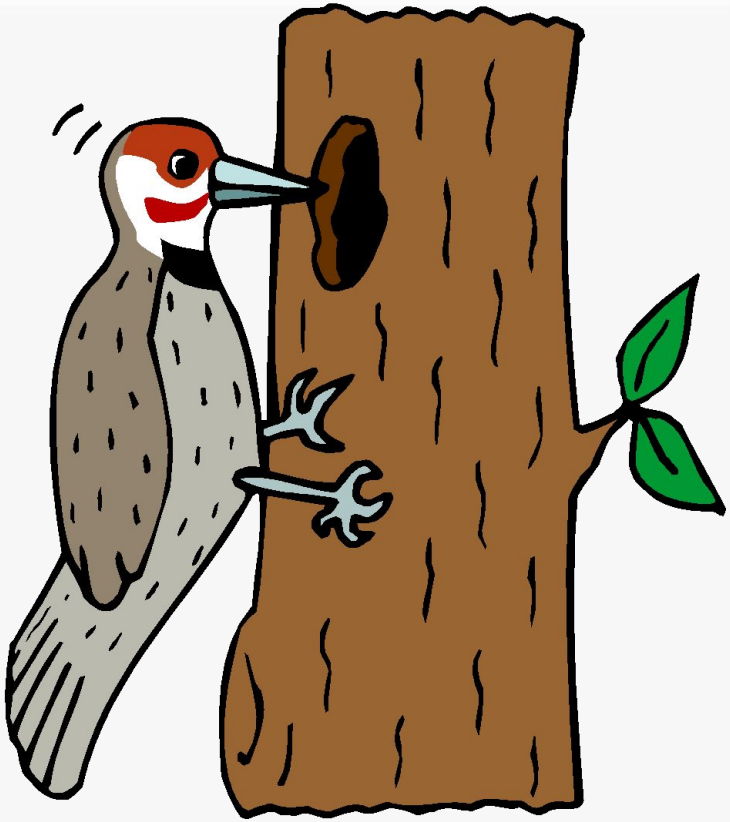

5 > 1

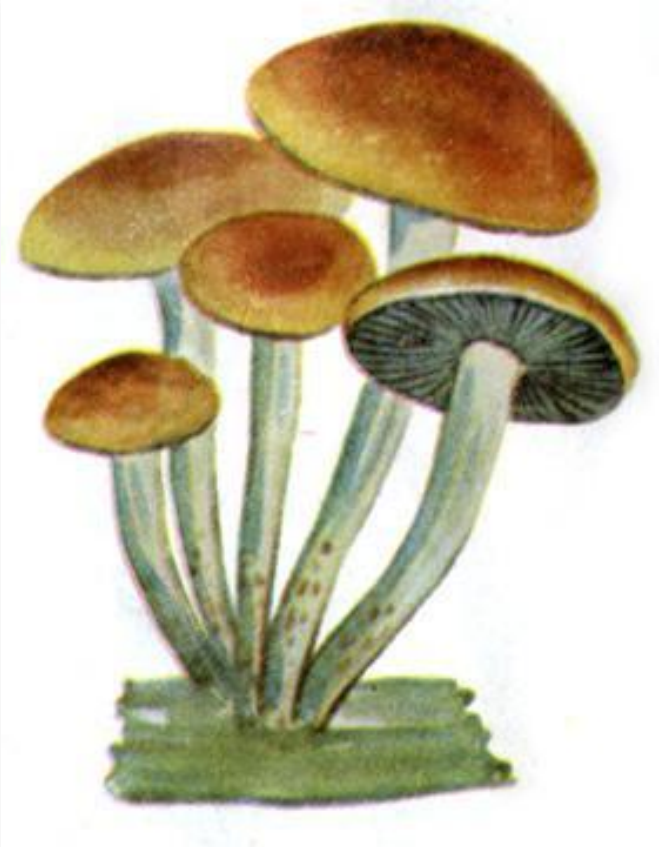

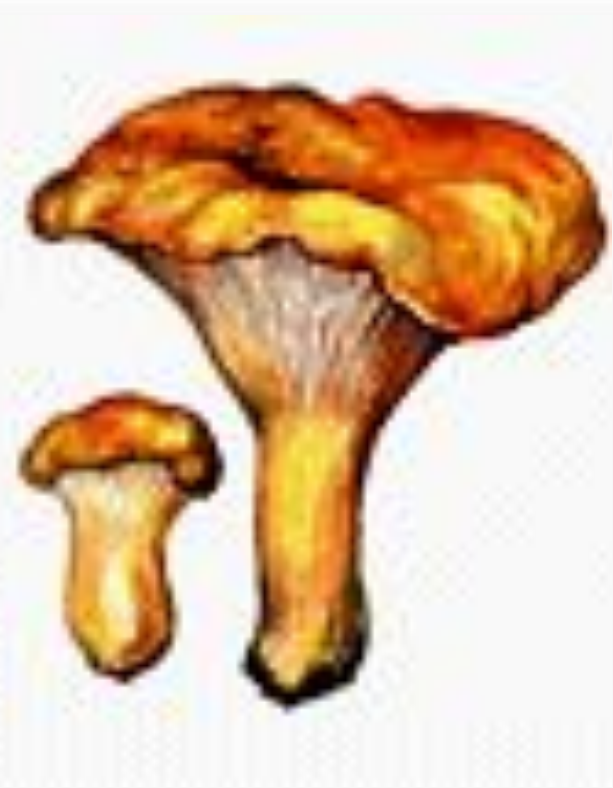

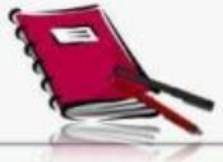

5 > 2

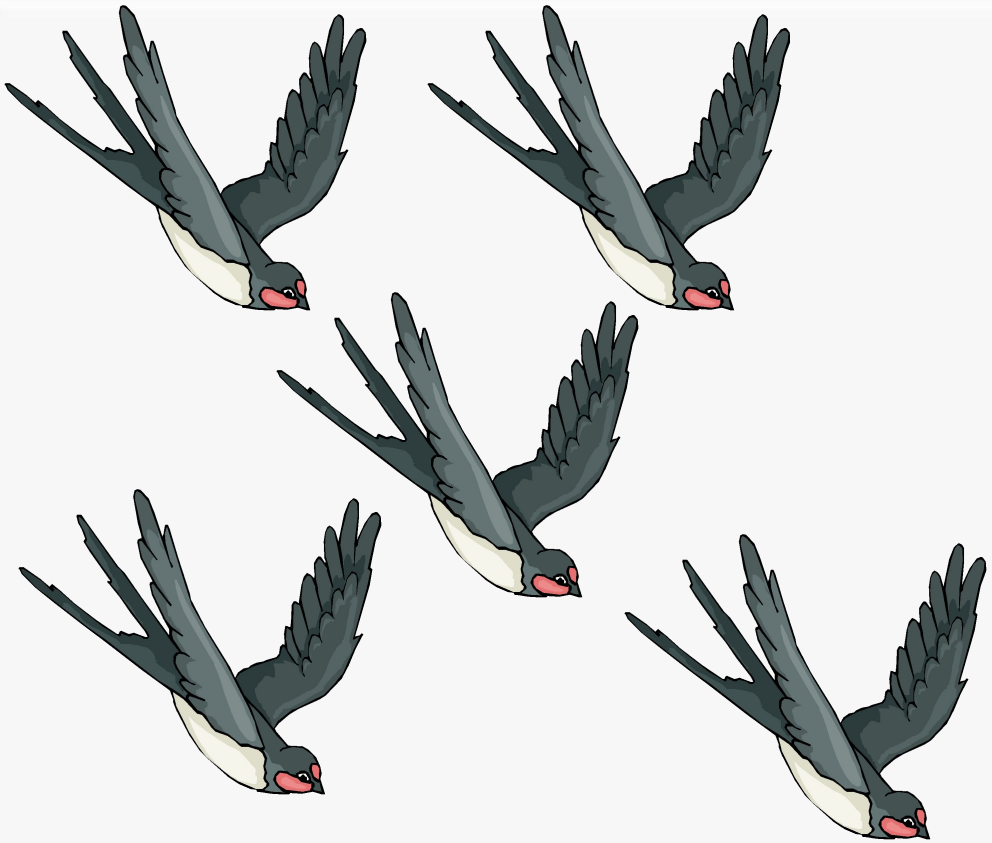

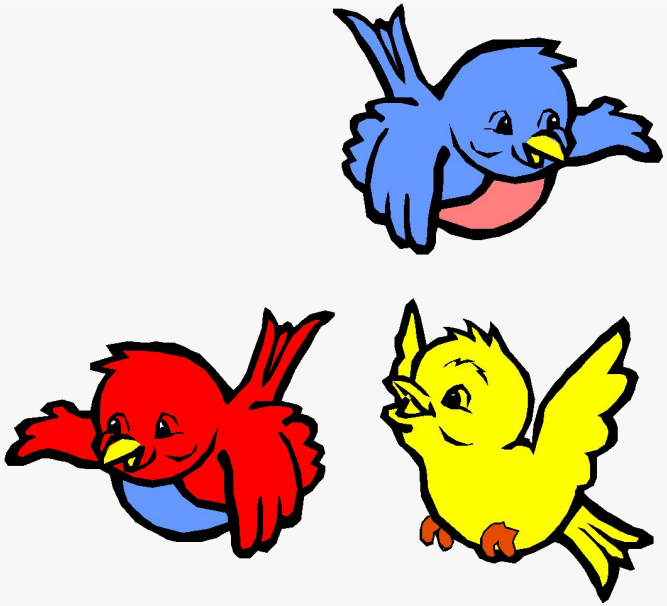

5 > 3

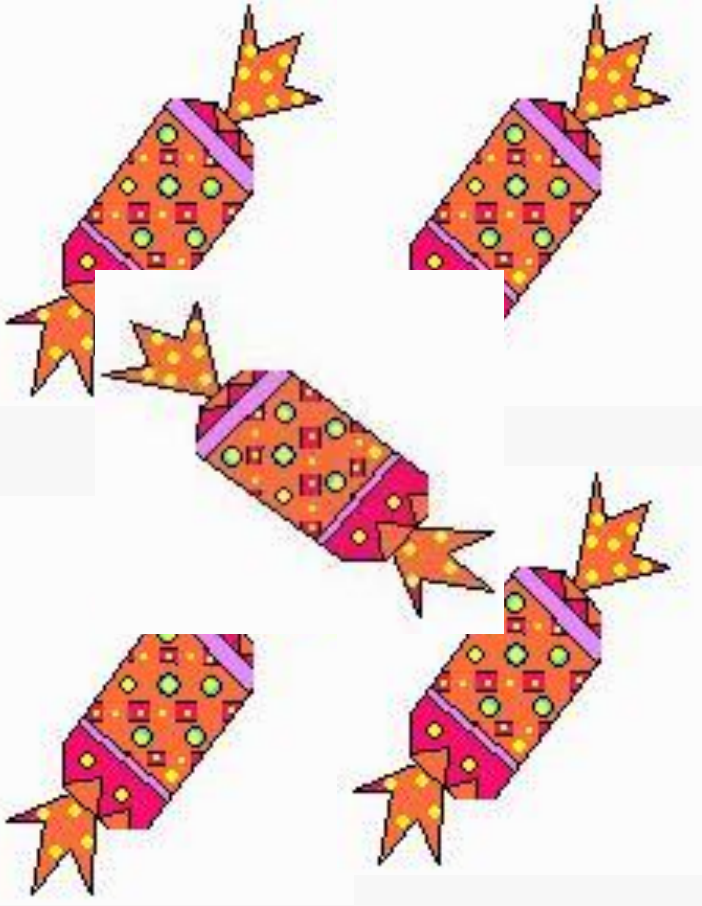

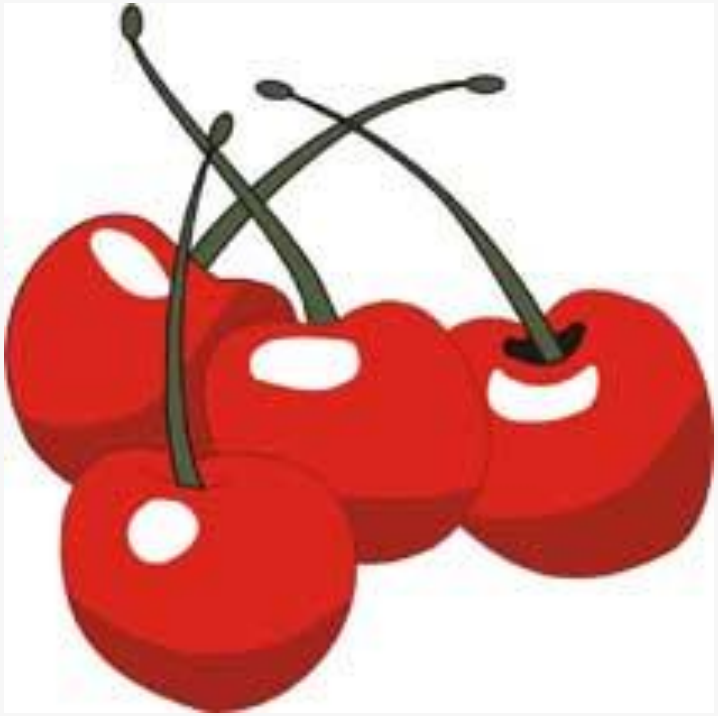

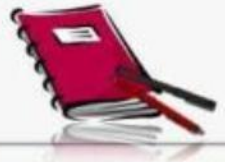

5 > 4

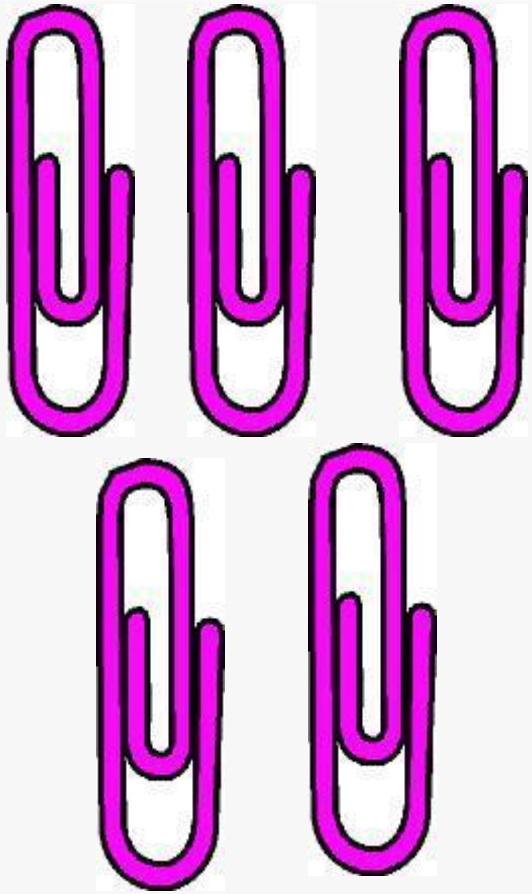

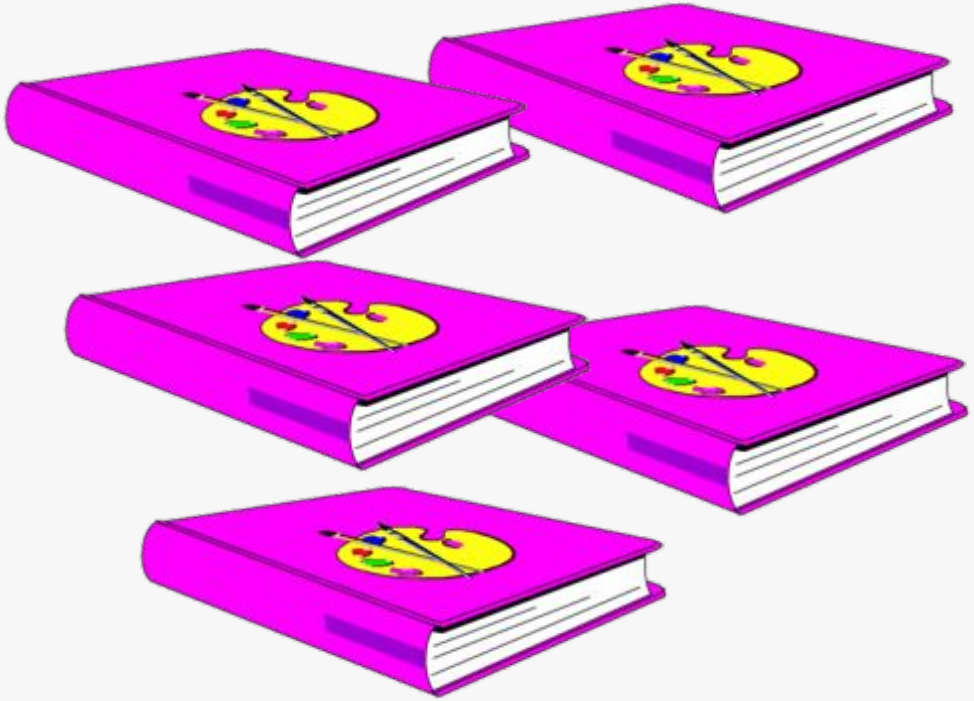

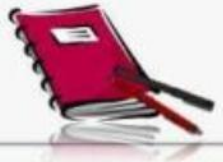

5 = 5

Арифметические действ

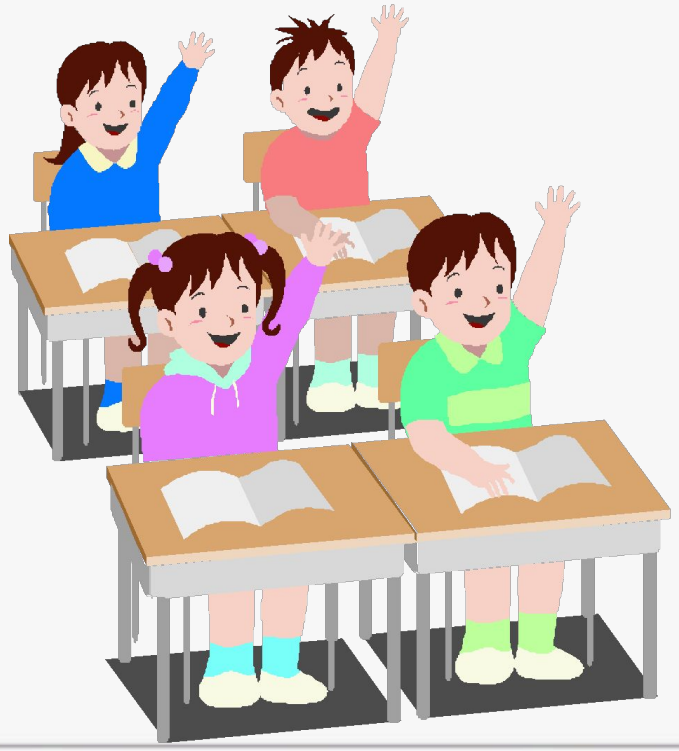

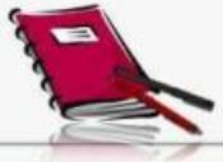

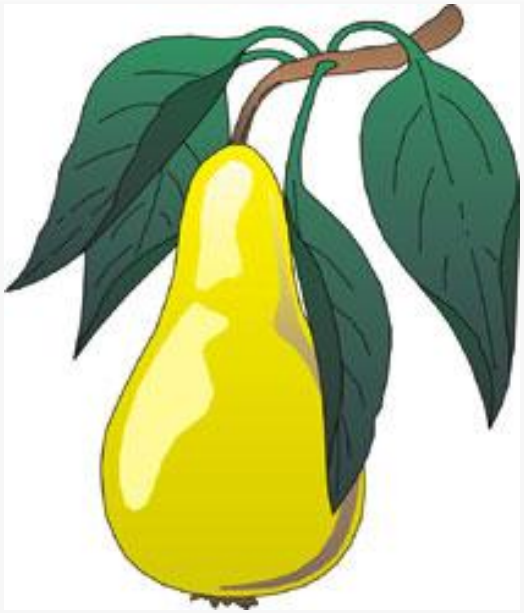

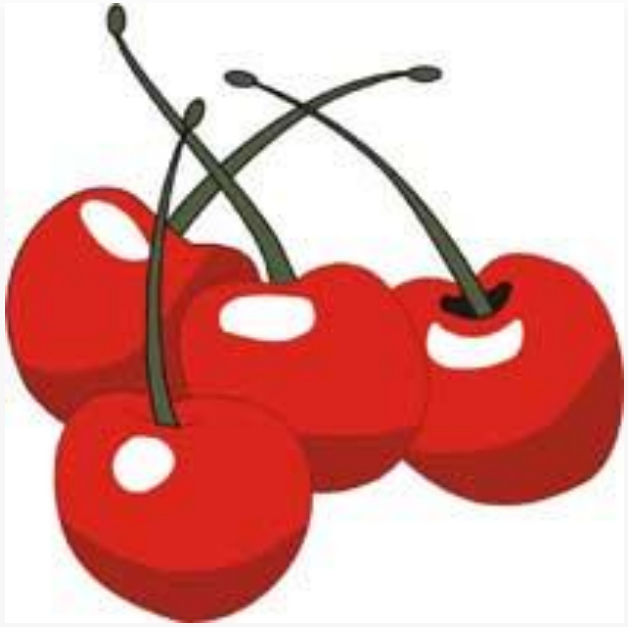

1 + 4 = 5

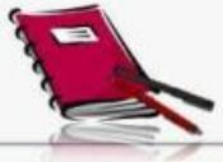

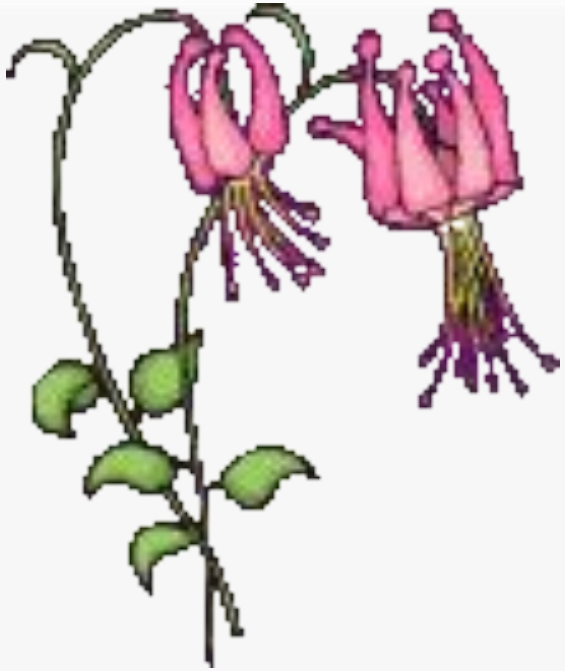

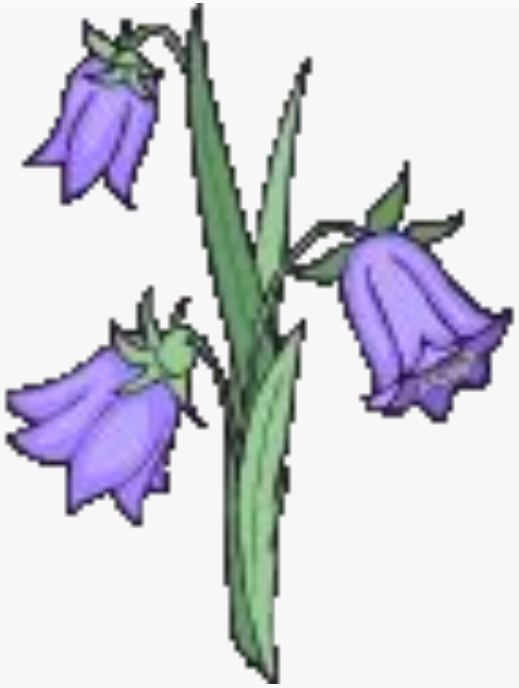

$$2 + 3 = 5$$

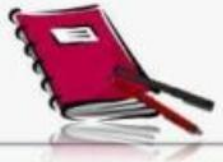

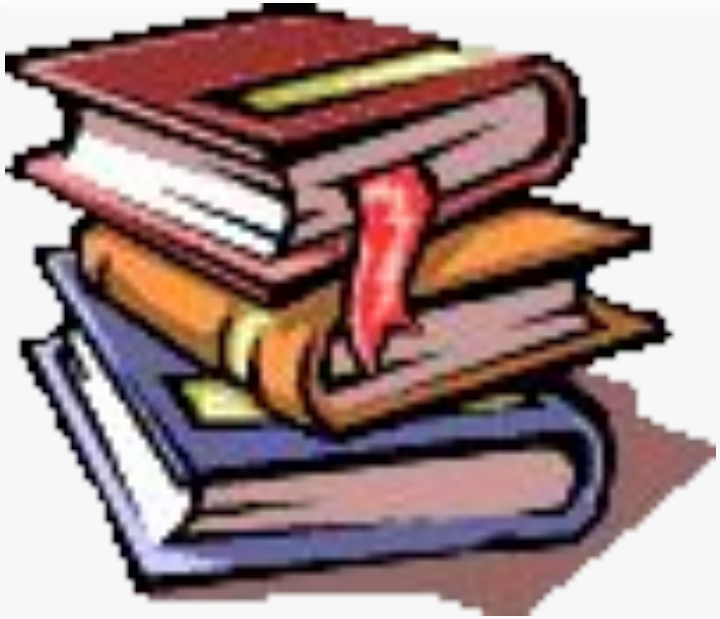

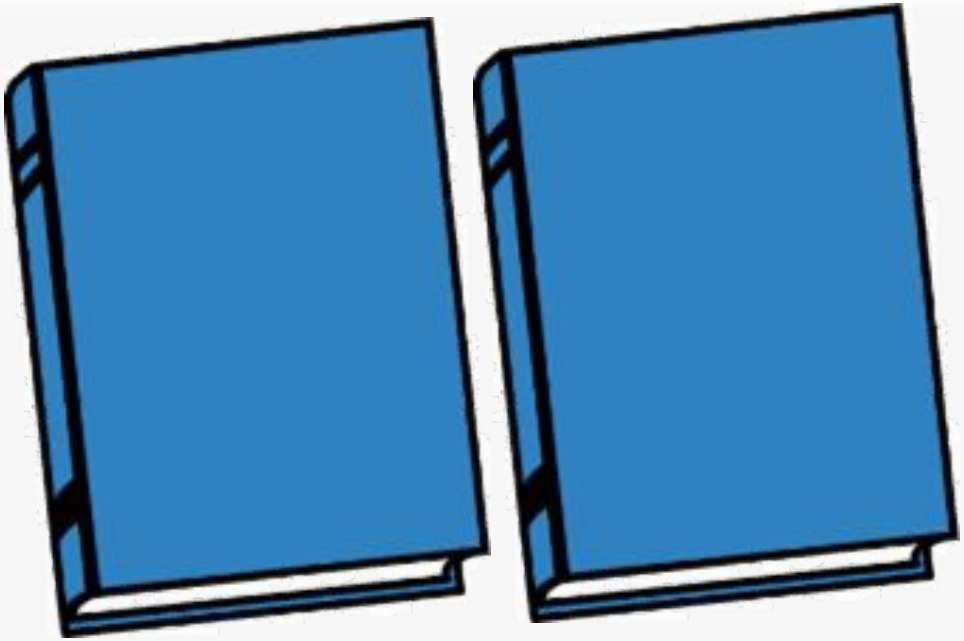

$$3 + 2 = 5$$

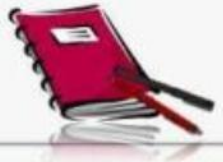

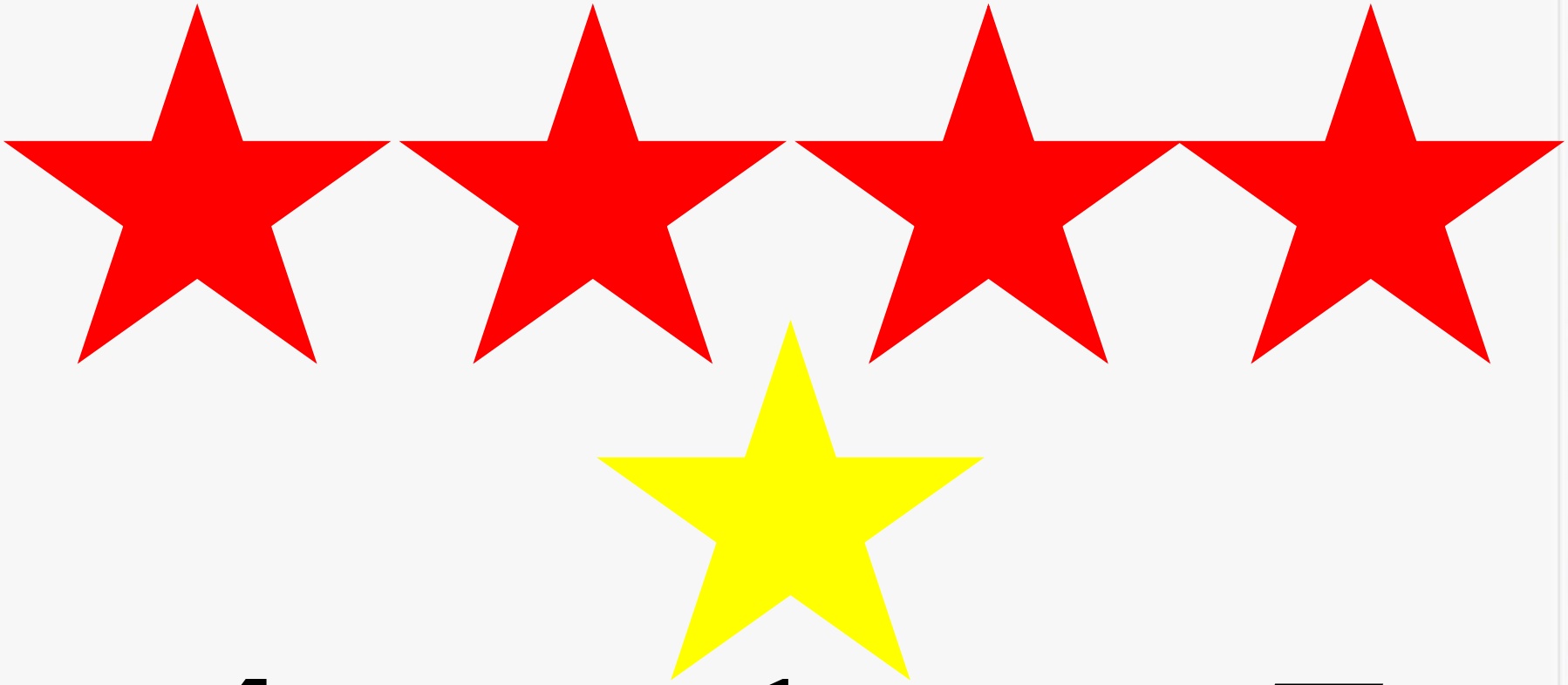

4 + 1 = 5

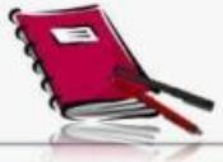

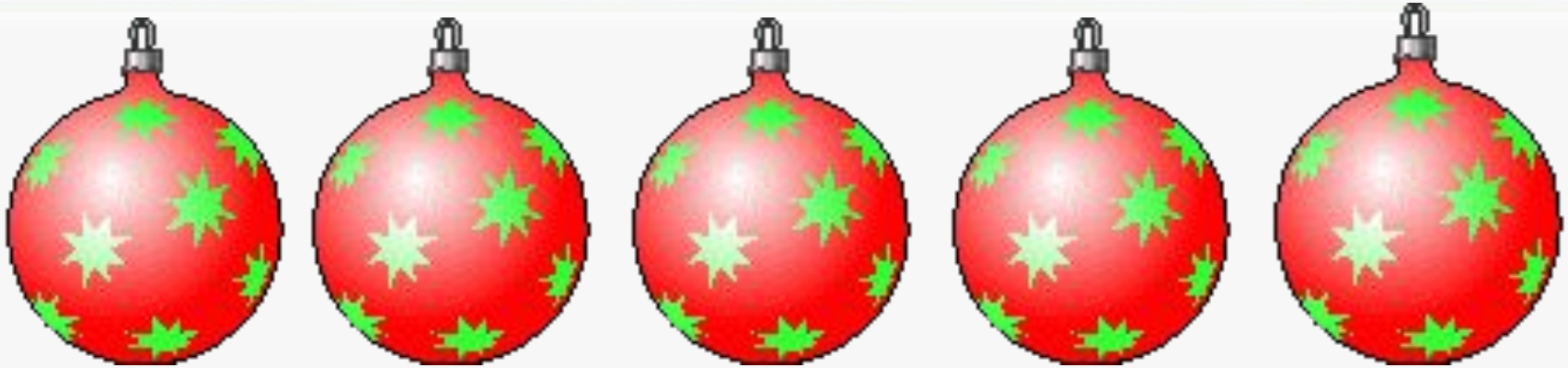

5 – 1 = 4

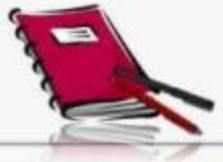

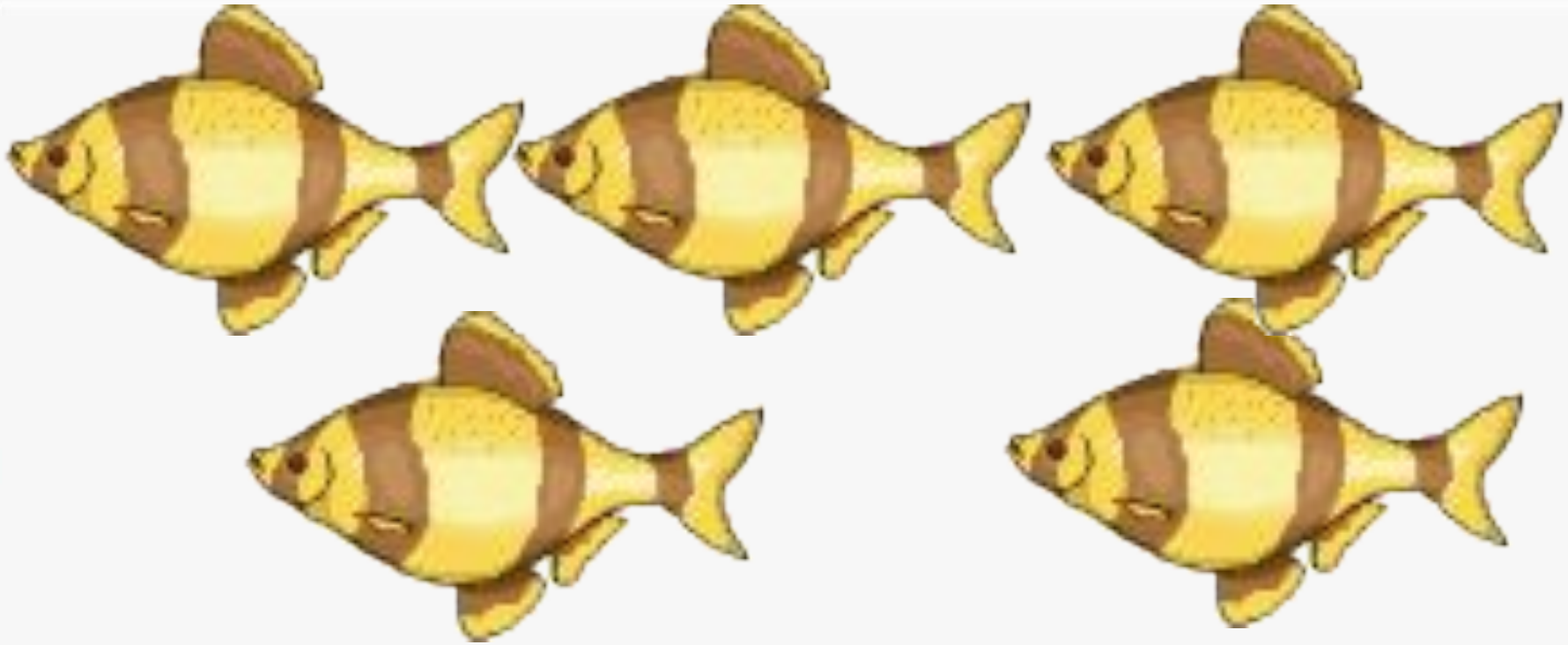

$$5 - 2 = 3$$

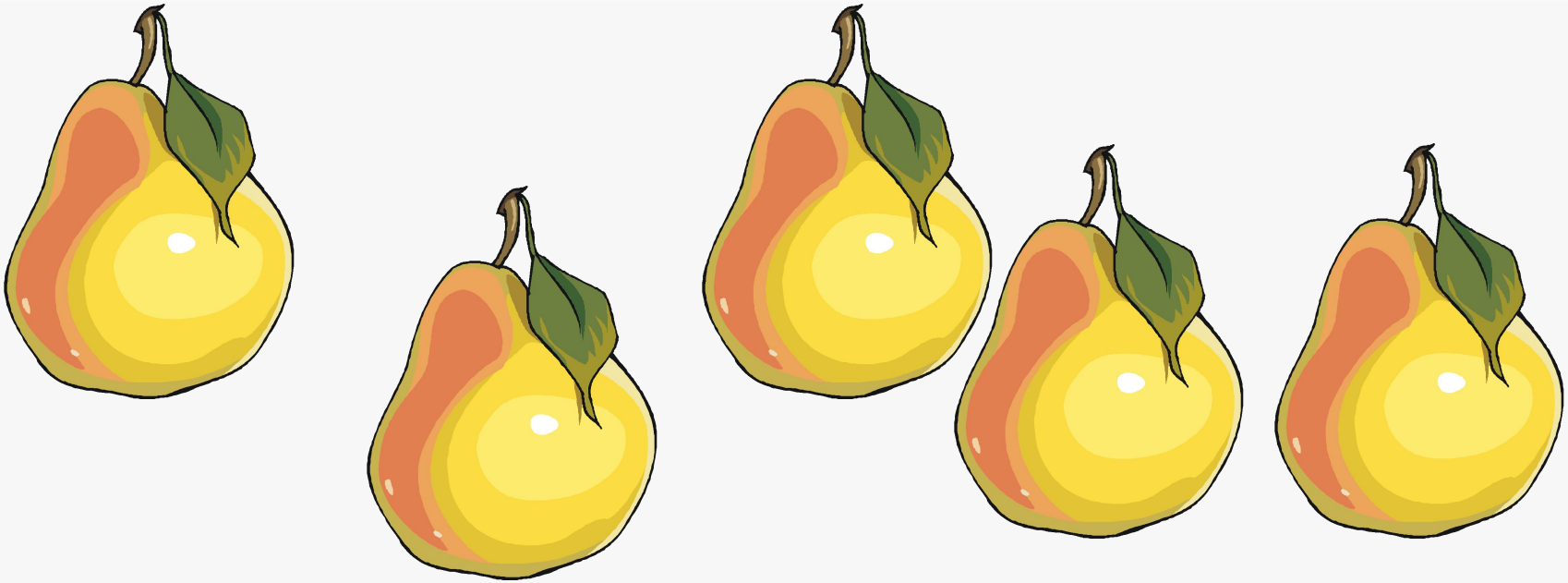

$$5 - 3 = 2$$

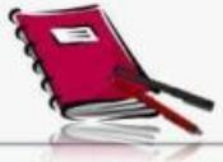

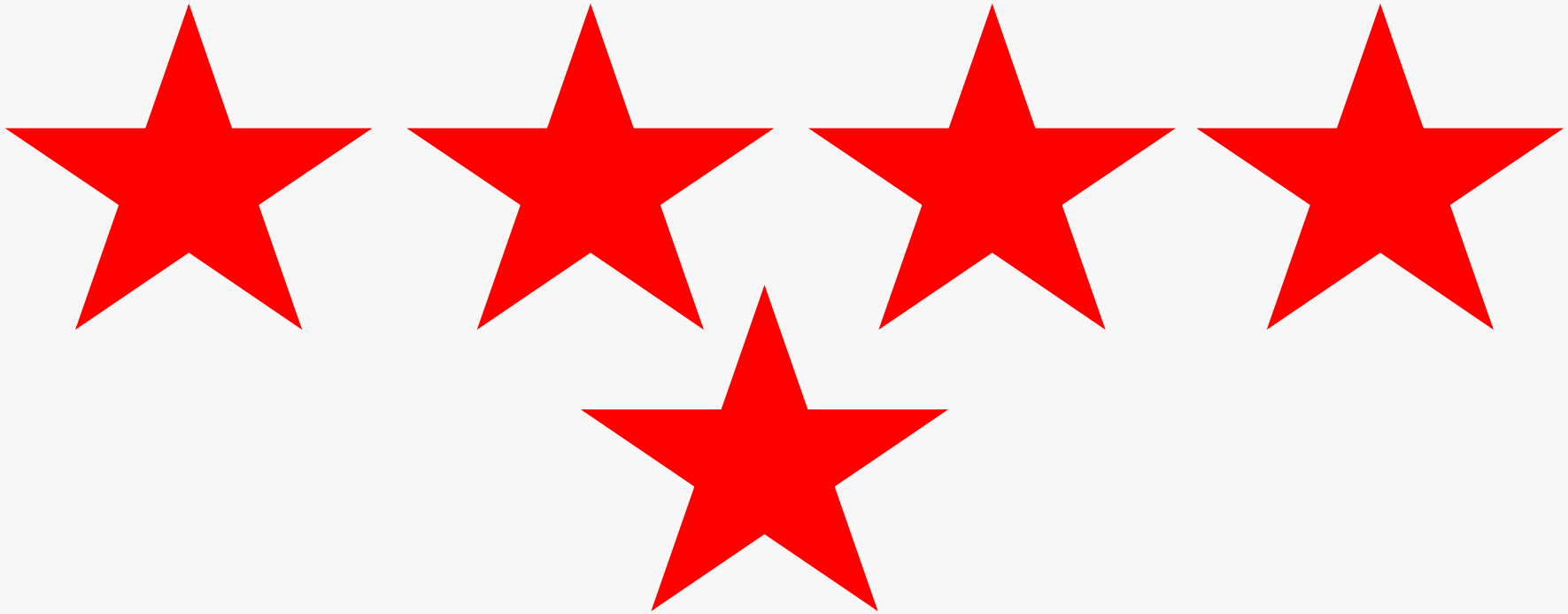

5 – 4 = 1

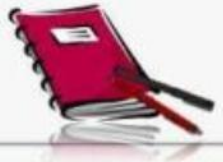

Спасибо за урок!