Установи соответствие

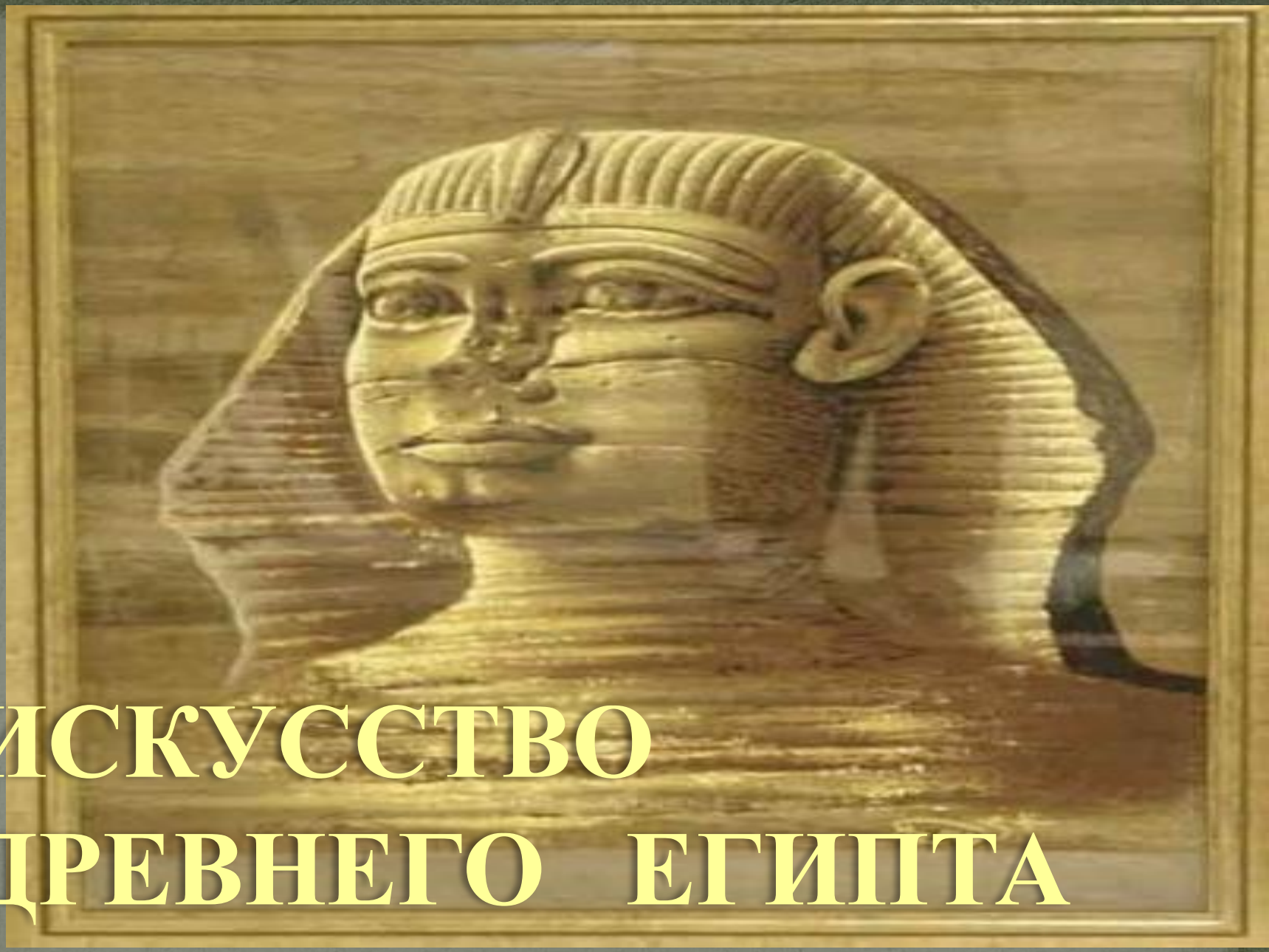

А) Амон

Б) Геб

В) Нут

Г) Осирис

Д) Сет

Е) Тот

1) Бог Солнца

2) Царь и судья в «стране мертвых»

3) Богиня Неба

4) Бог пустыни и песчаных пустынь

5) Бог Мудрости

6)Бог Земли

Проверь себя

А	Б	В	Г	Д	Е
2	1	4	3	5	6

ИСКУССТВО ДРЕВНЕГО ЕГИПТА

Искусство-это творческое отражение действительности.

ВЕЛИКИЕ И ВЕЧНЫЕ ПИРАМИДЫ

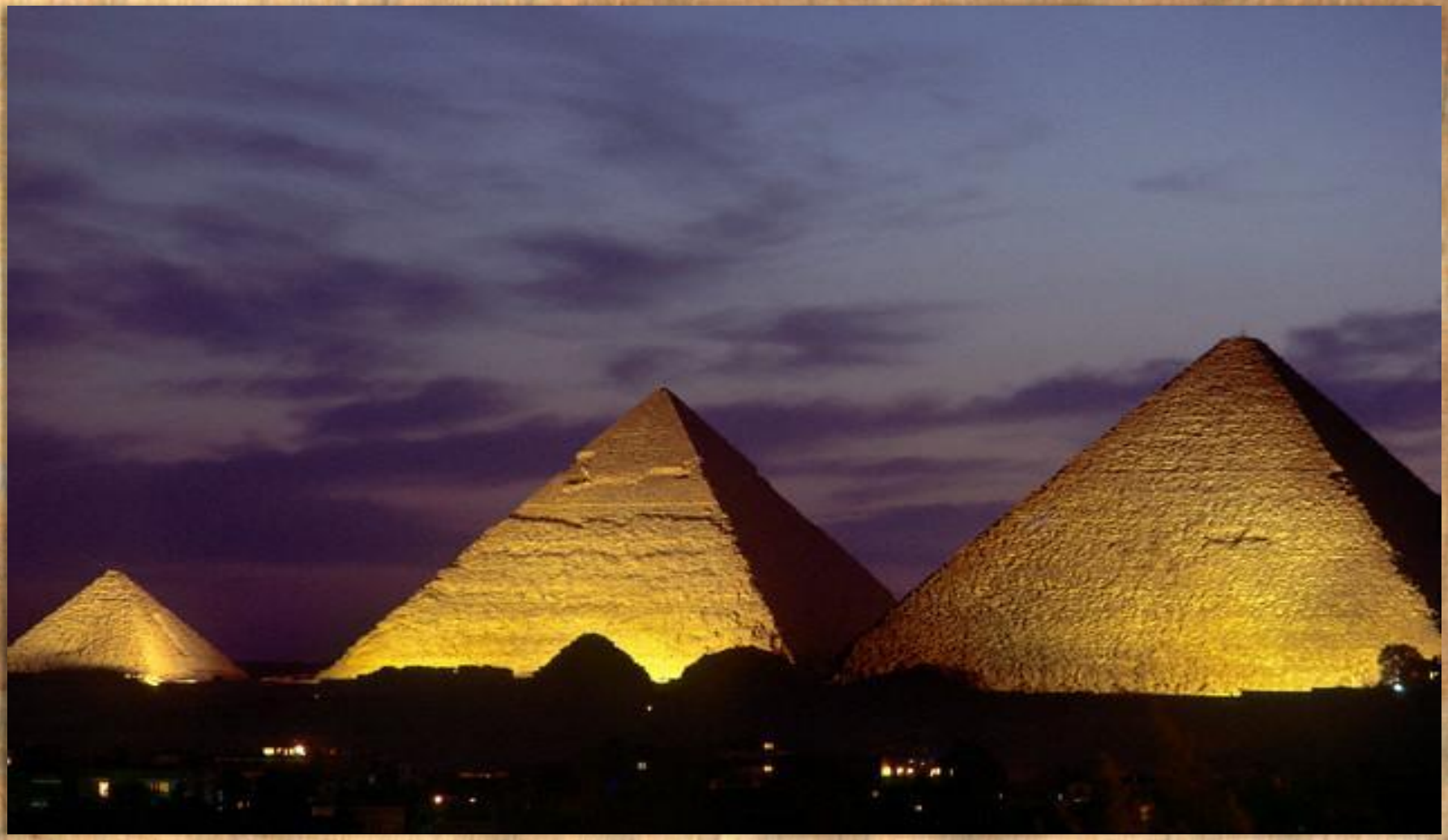

ВЕЛИЧАЙШАЯ ИЗ ПИРАМИД

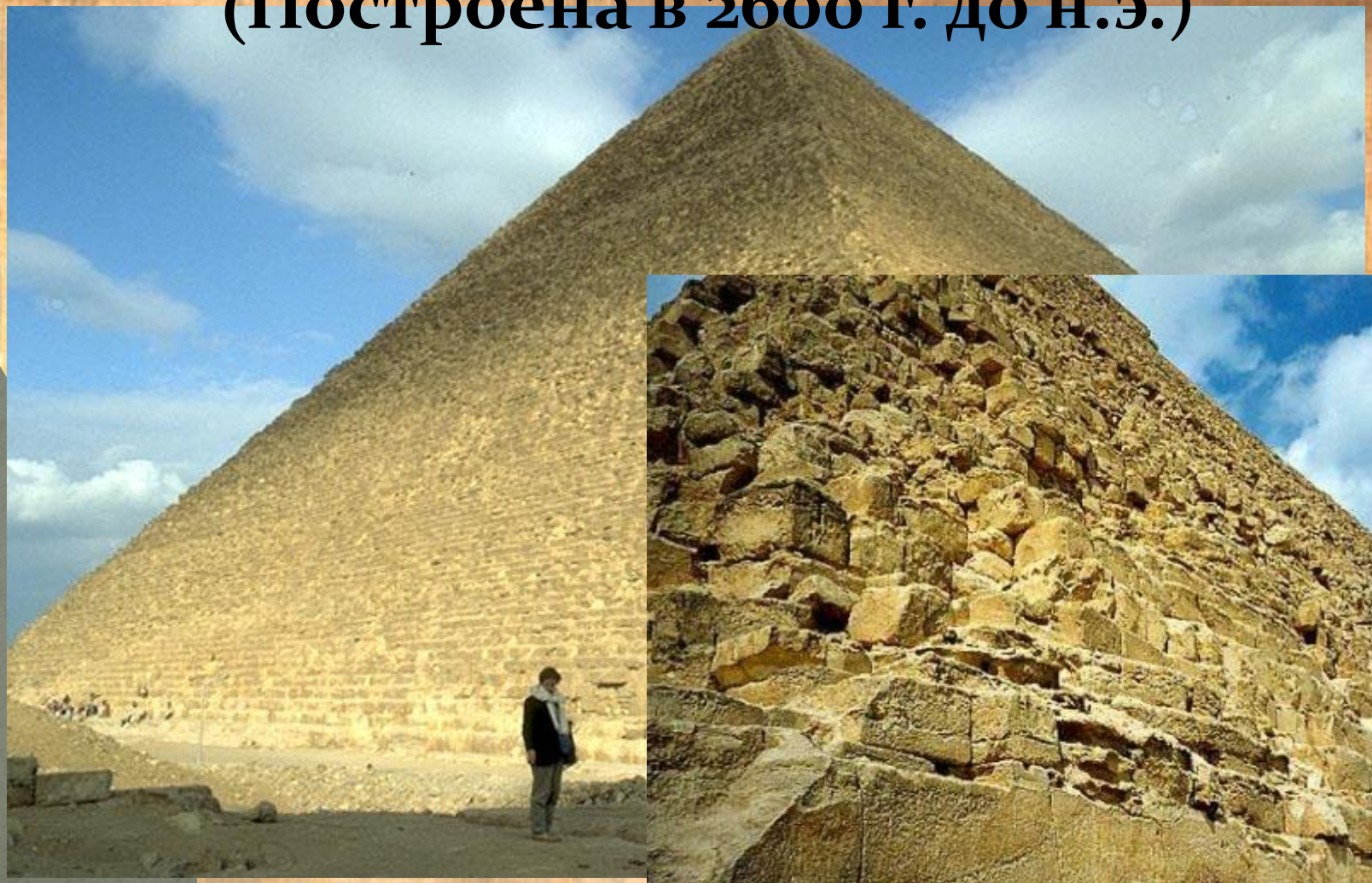

Пирамида Хеопса - 147 м

(Построена в 2600 г. до н.э.)

СТРОИТЕЛЬСТВО ПИРАМИД

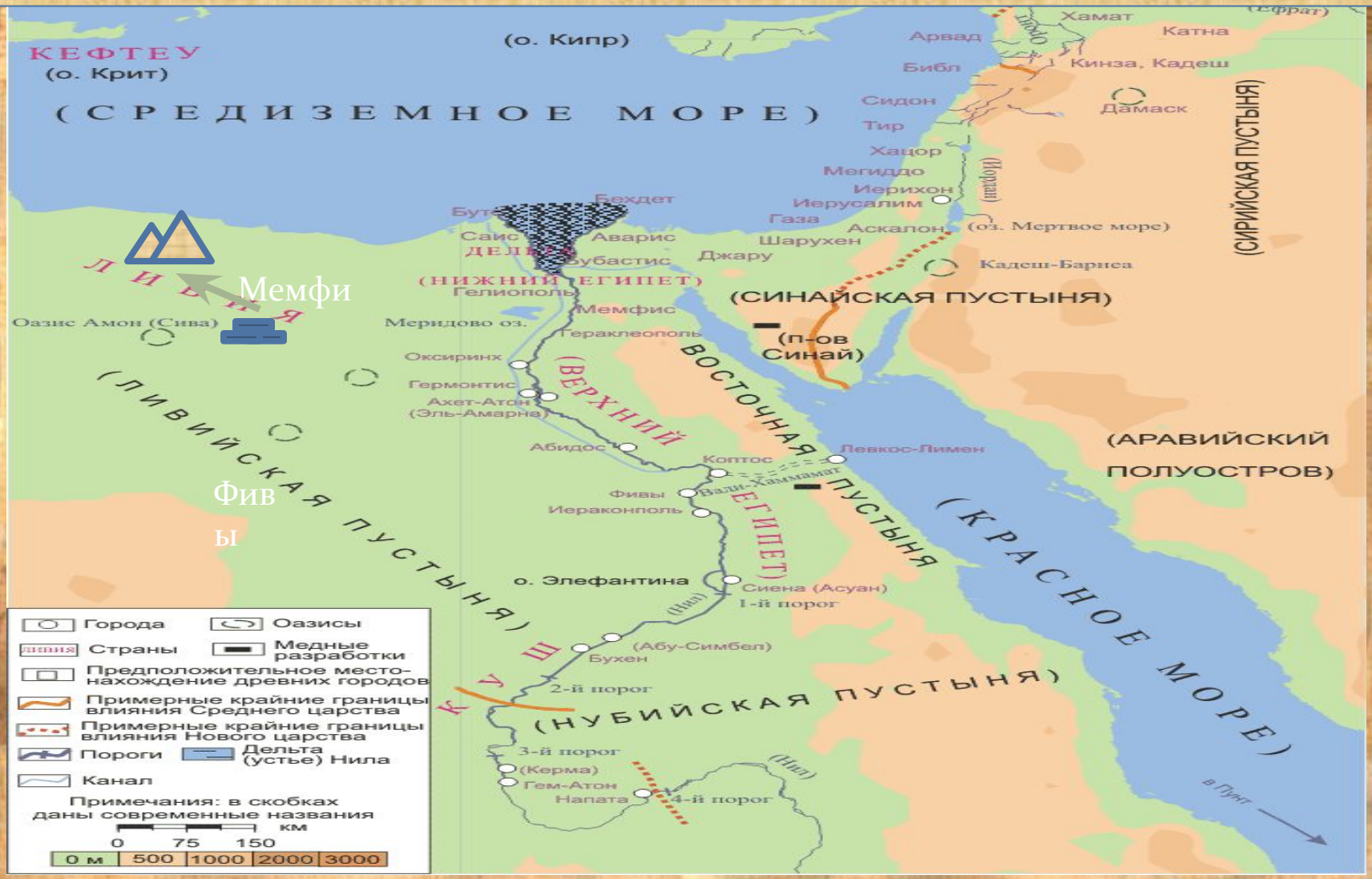

БОЛЬШОЙ СФИНКС

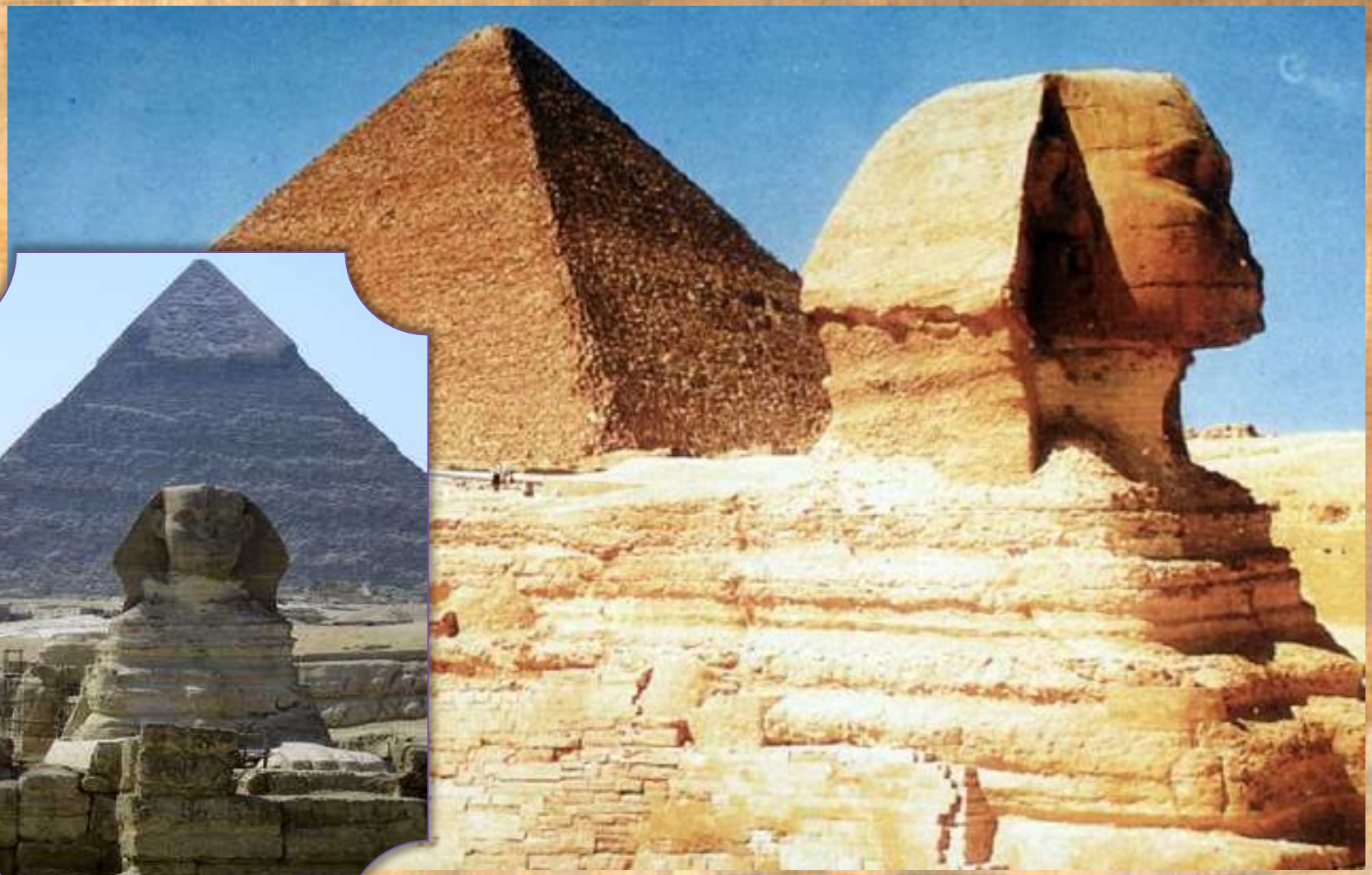

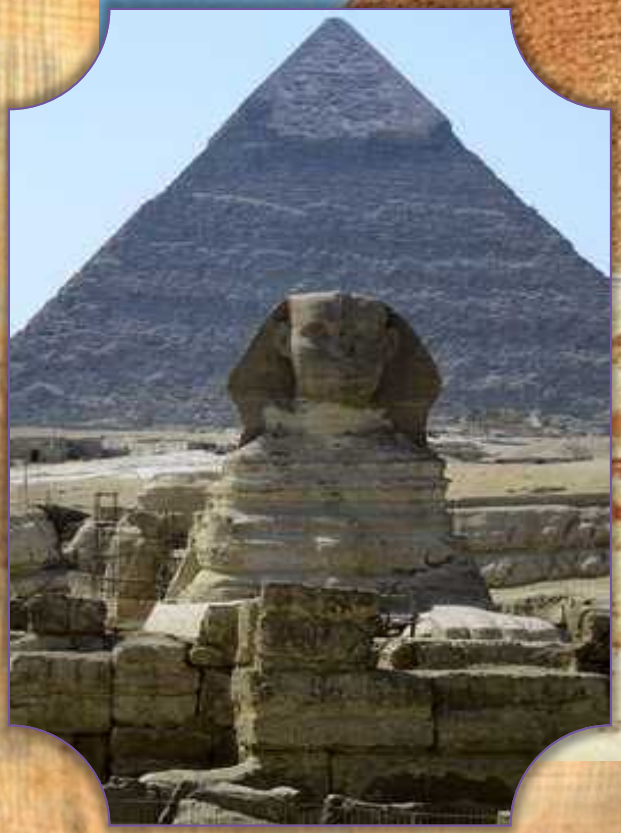

ХРАМЫ – жилища богов

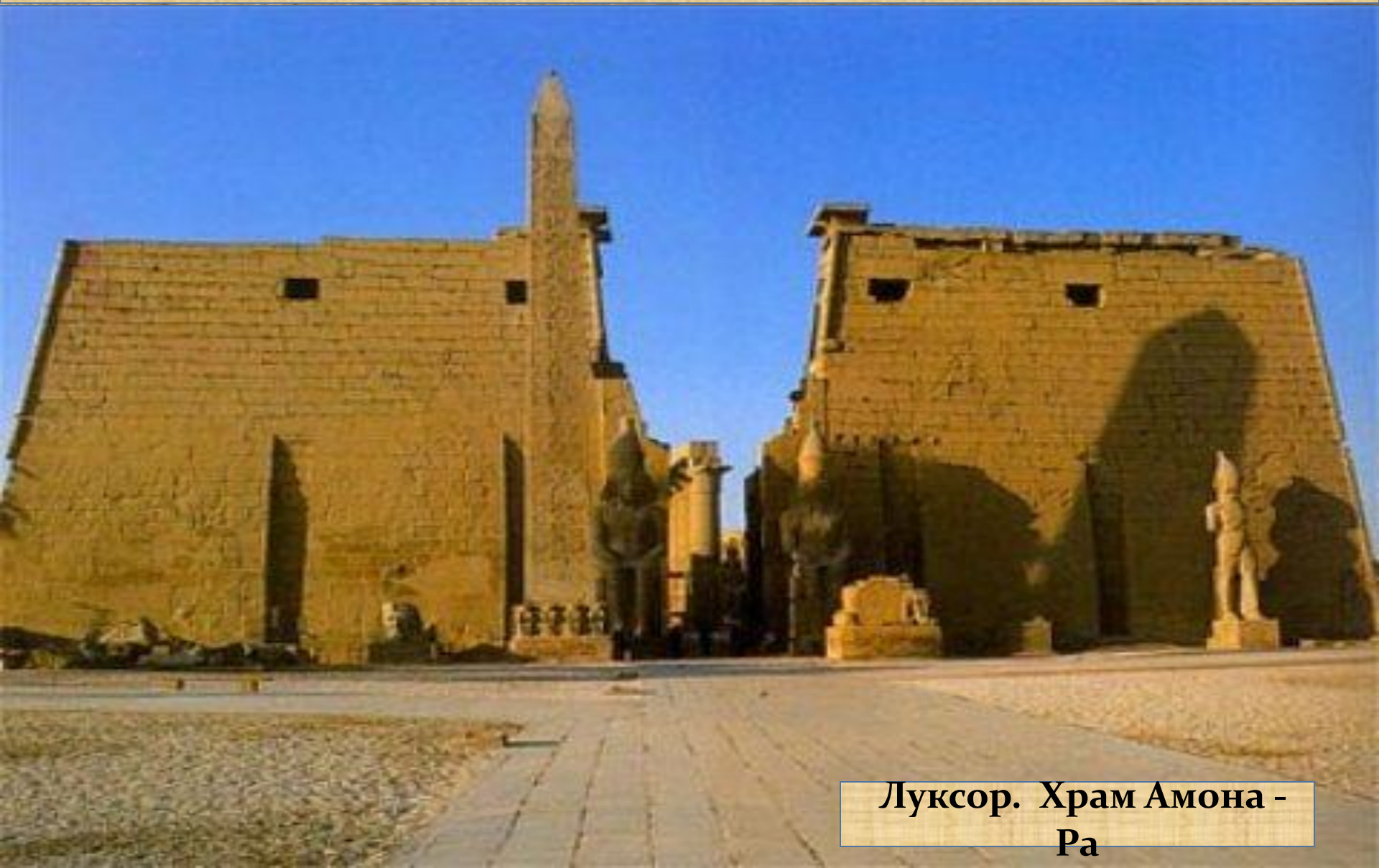

Луксор. Храм Амона - Ра

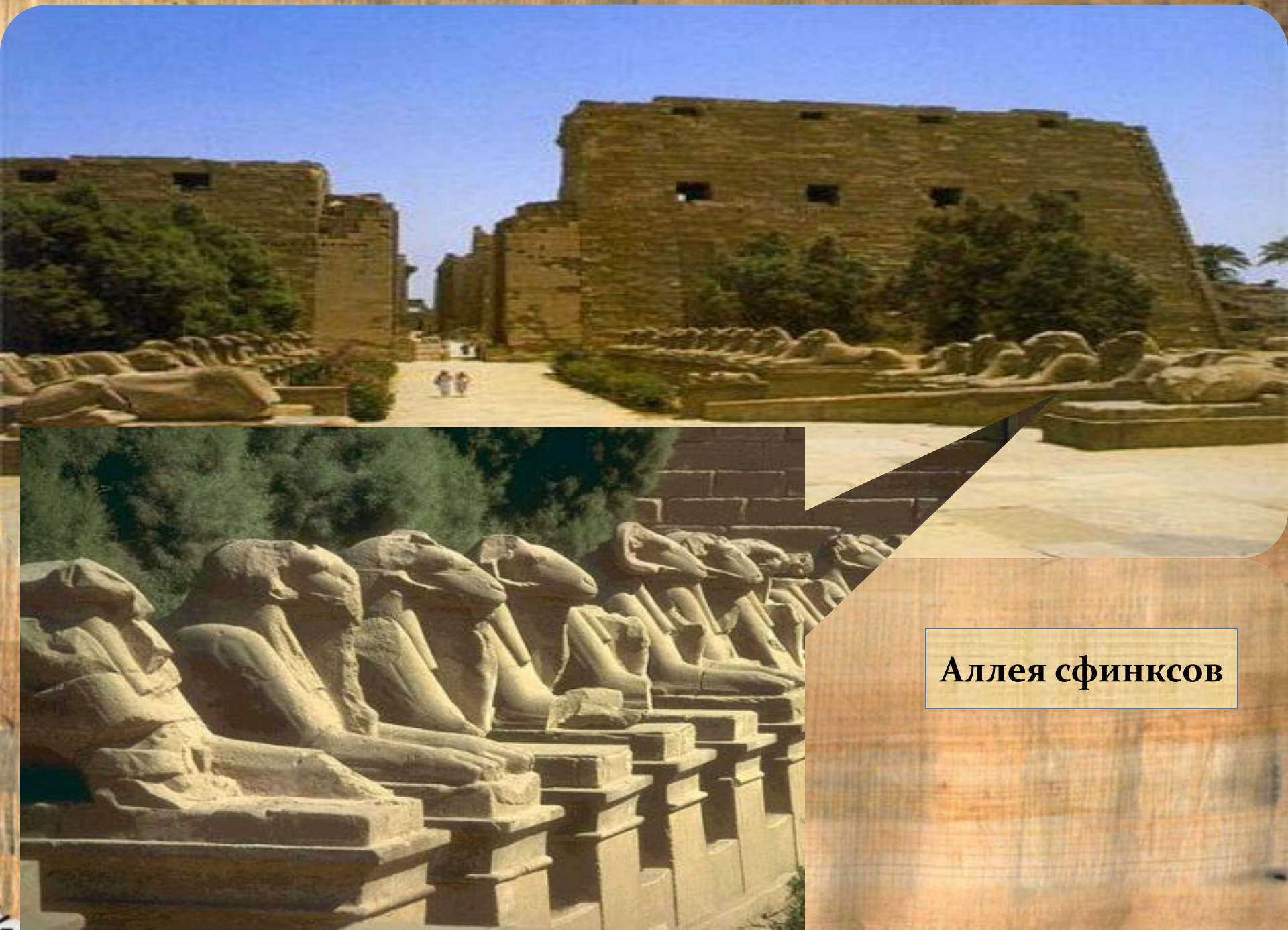

Аллея сфинксов

ХРАМЫ - жилища богов

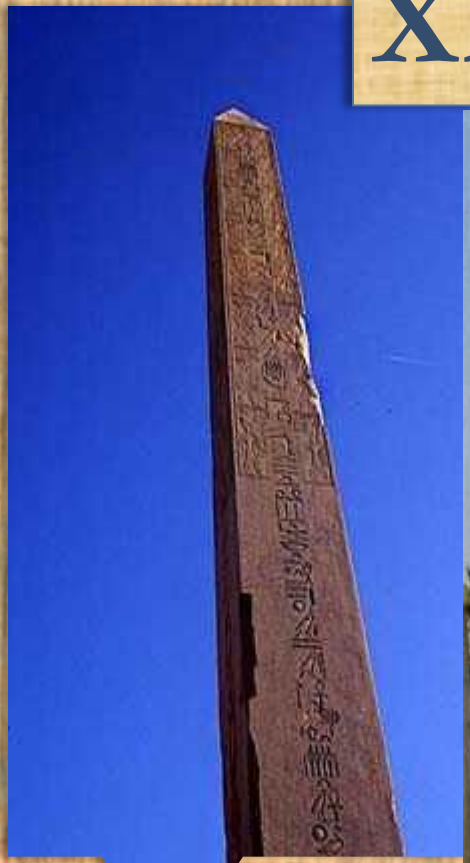

«Игла фараона»

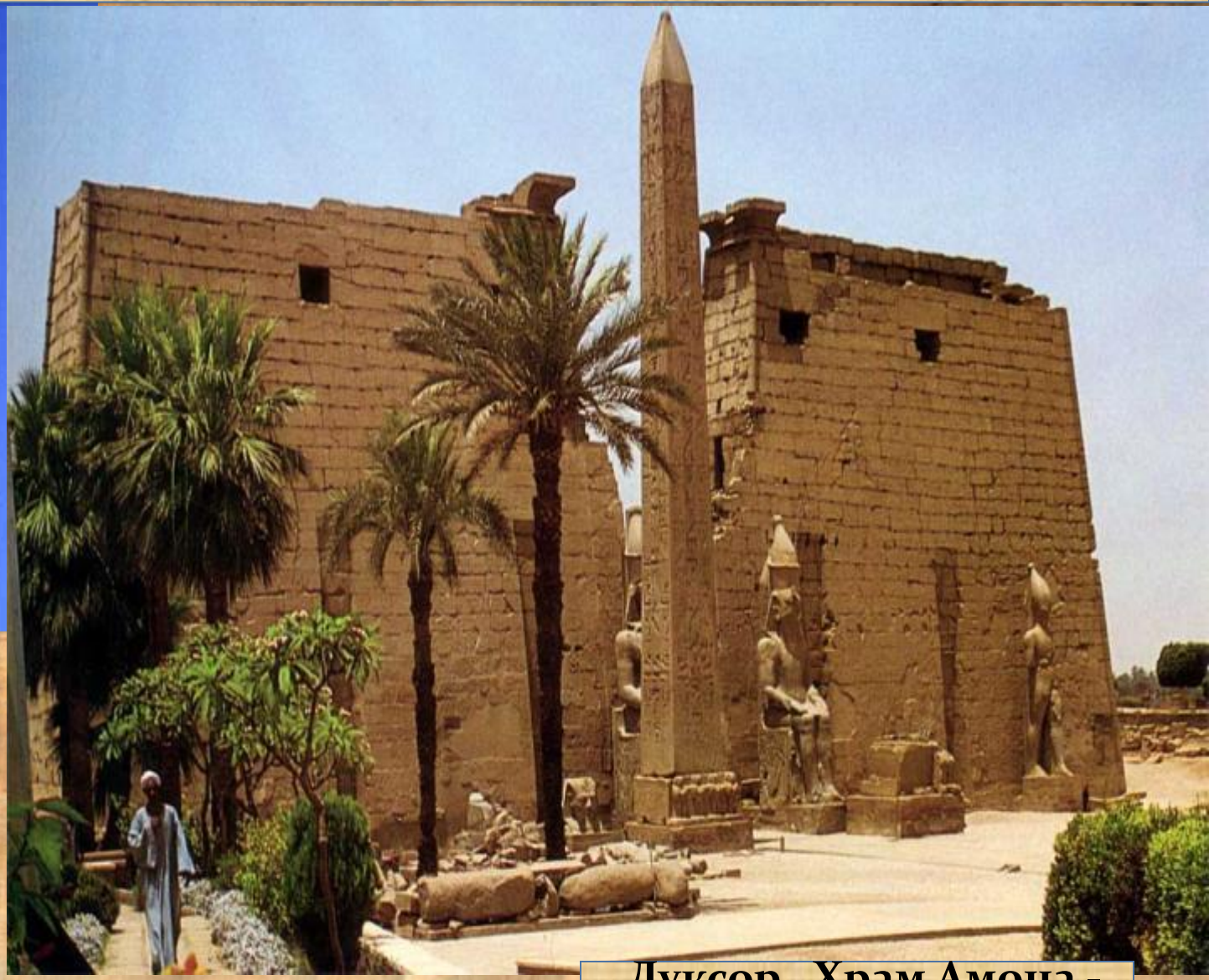

Луксор. Храм Амона - Ра

ГРОБНИЦА ТУТАНХАМОНА

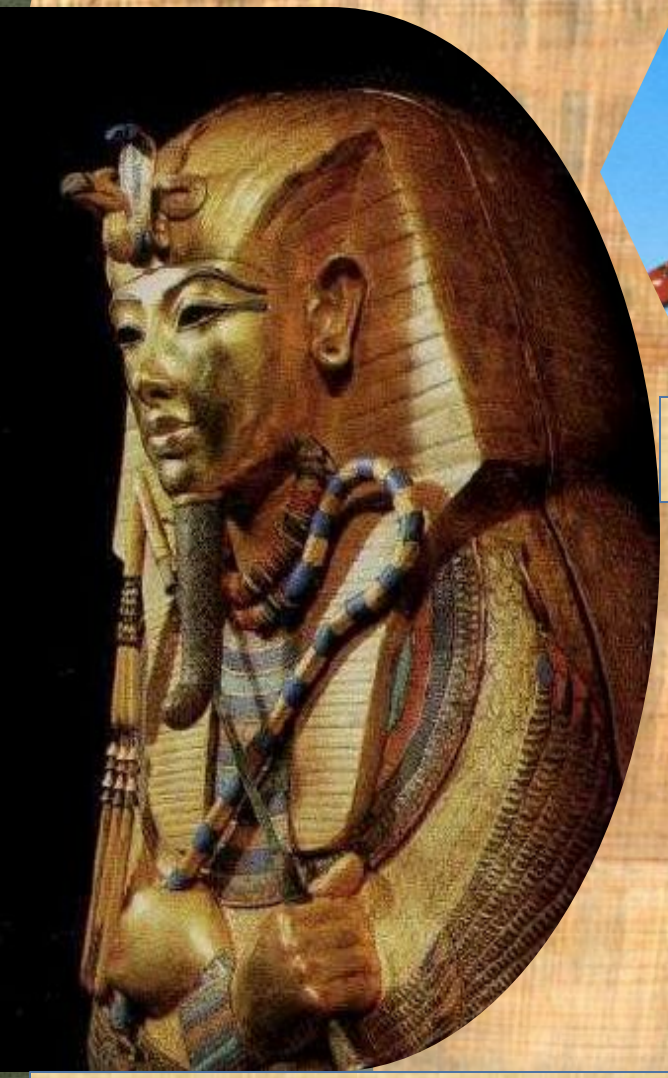

Гроб фараона с изображением лица умершего

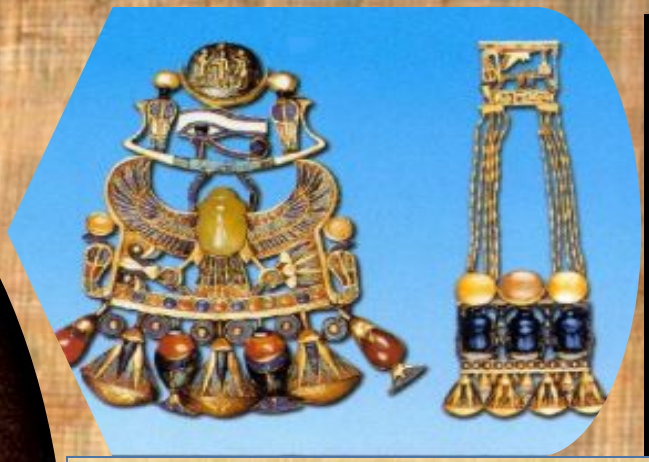

Золотые подвески фараона

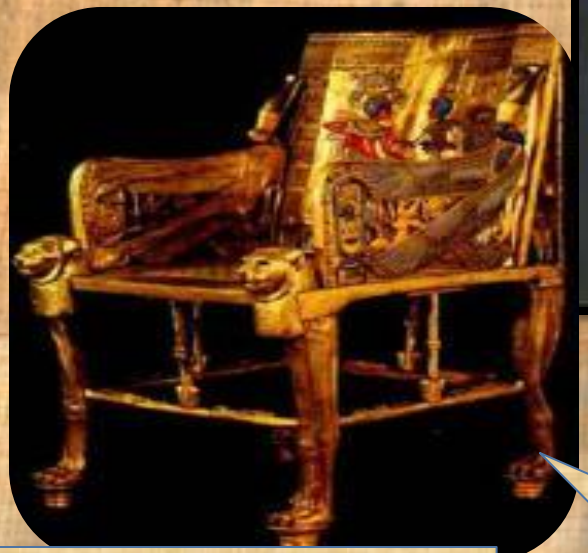

Золотой стул

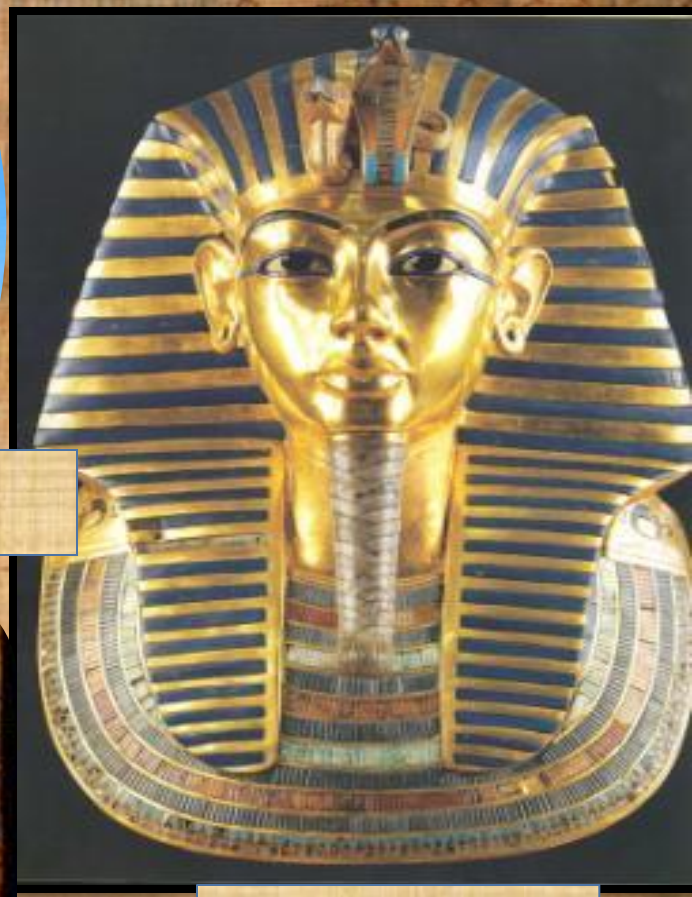

Маска фараона

СКУЛЬПТУРА

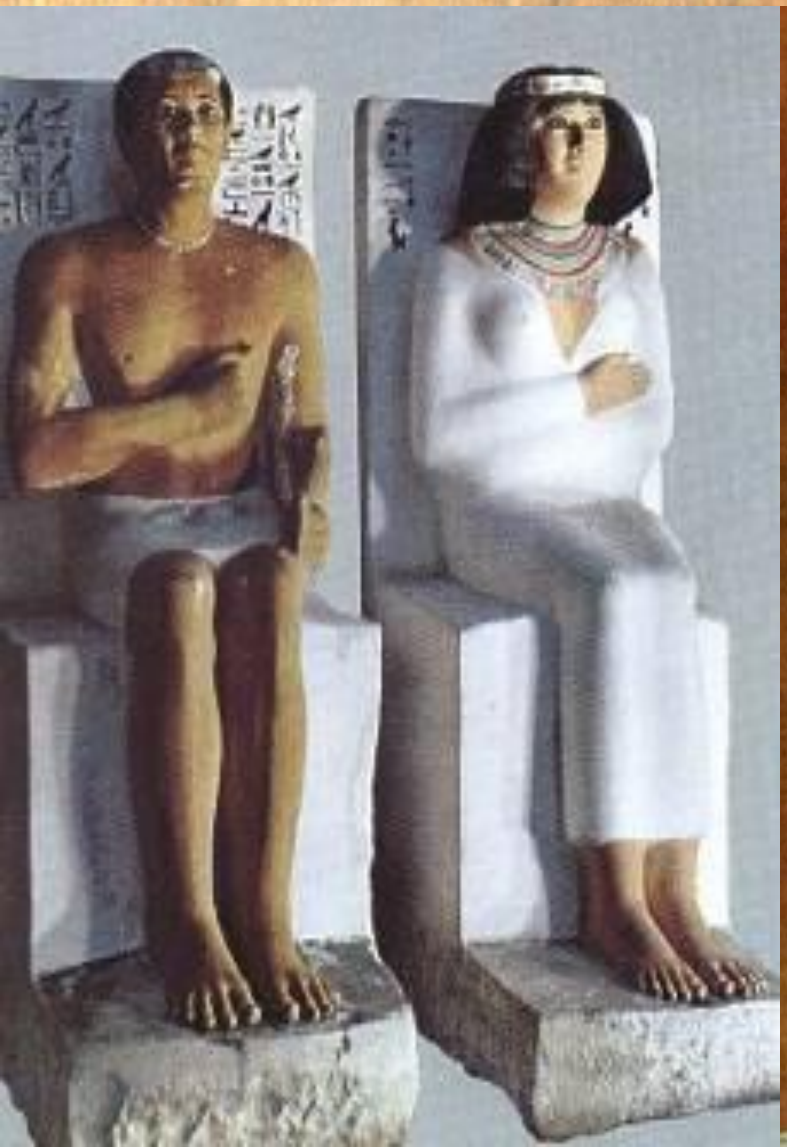

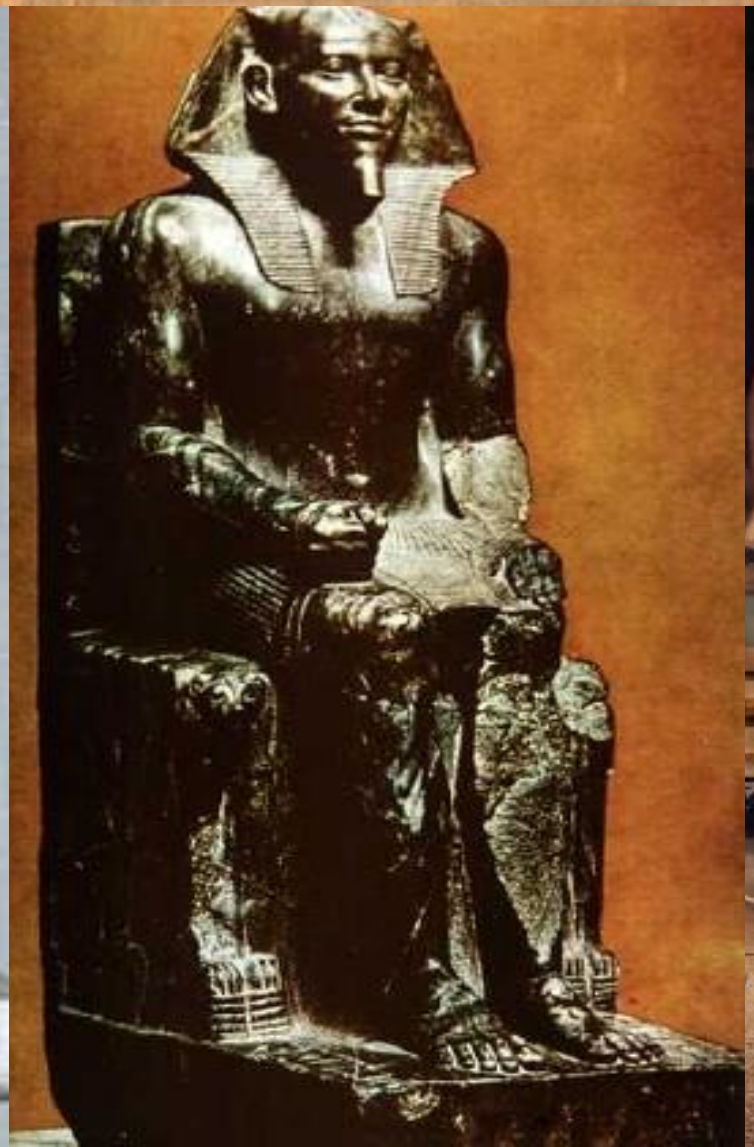

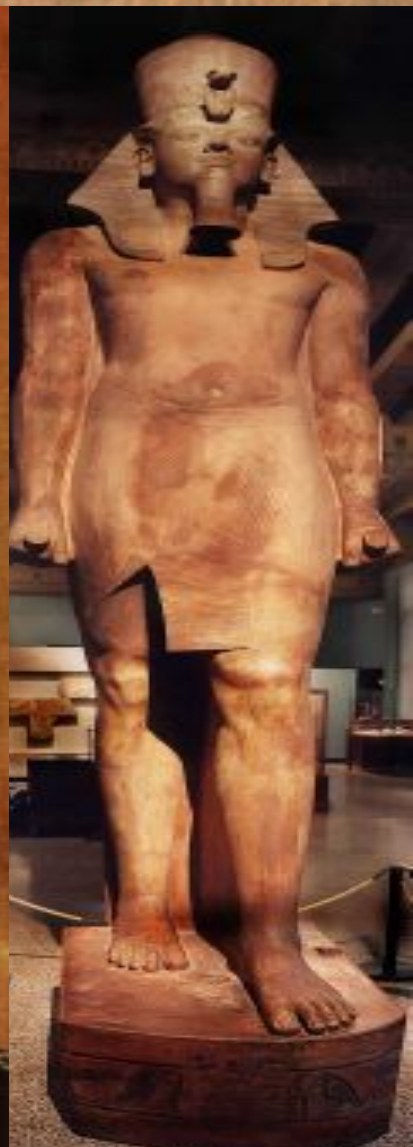

ДРЕВНЕЕГИПЕТСКАЯ ЖИВОПИСЬ

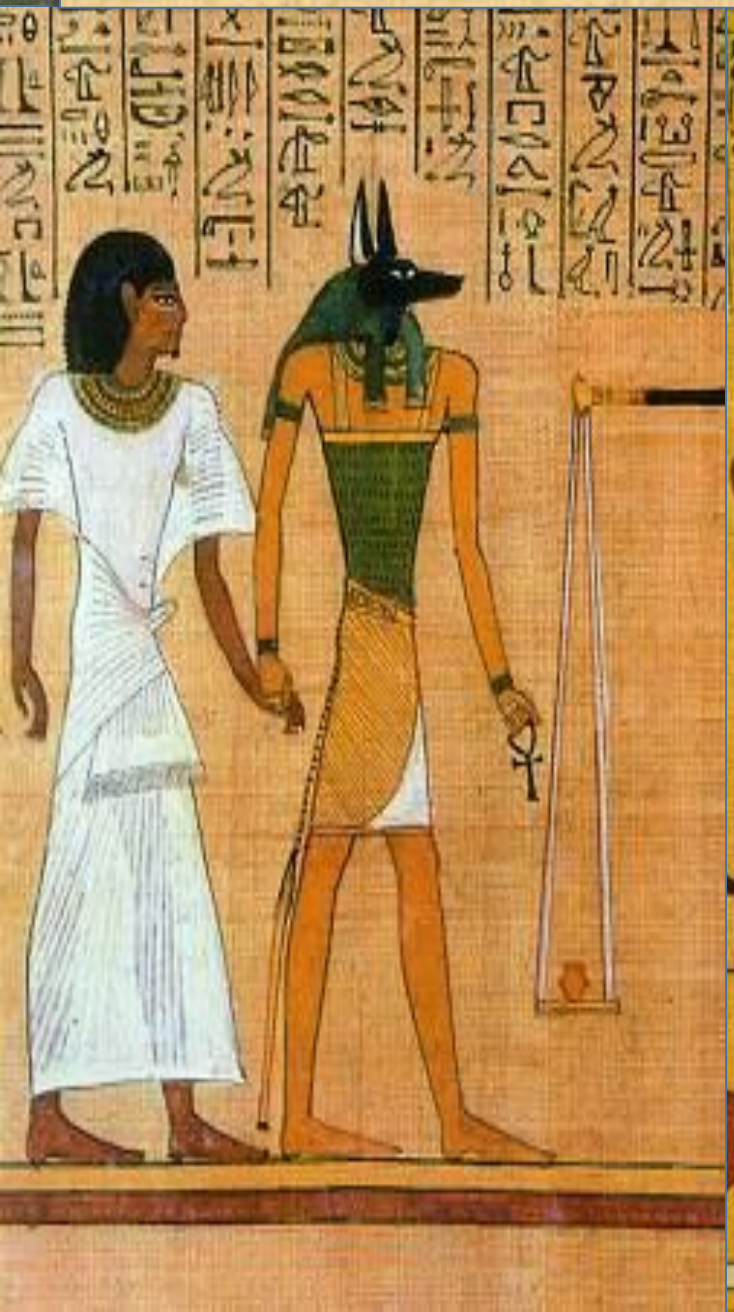

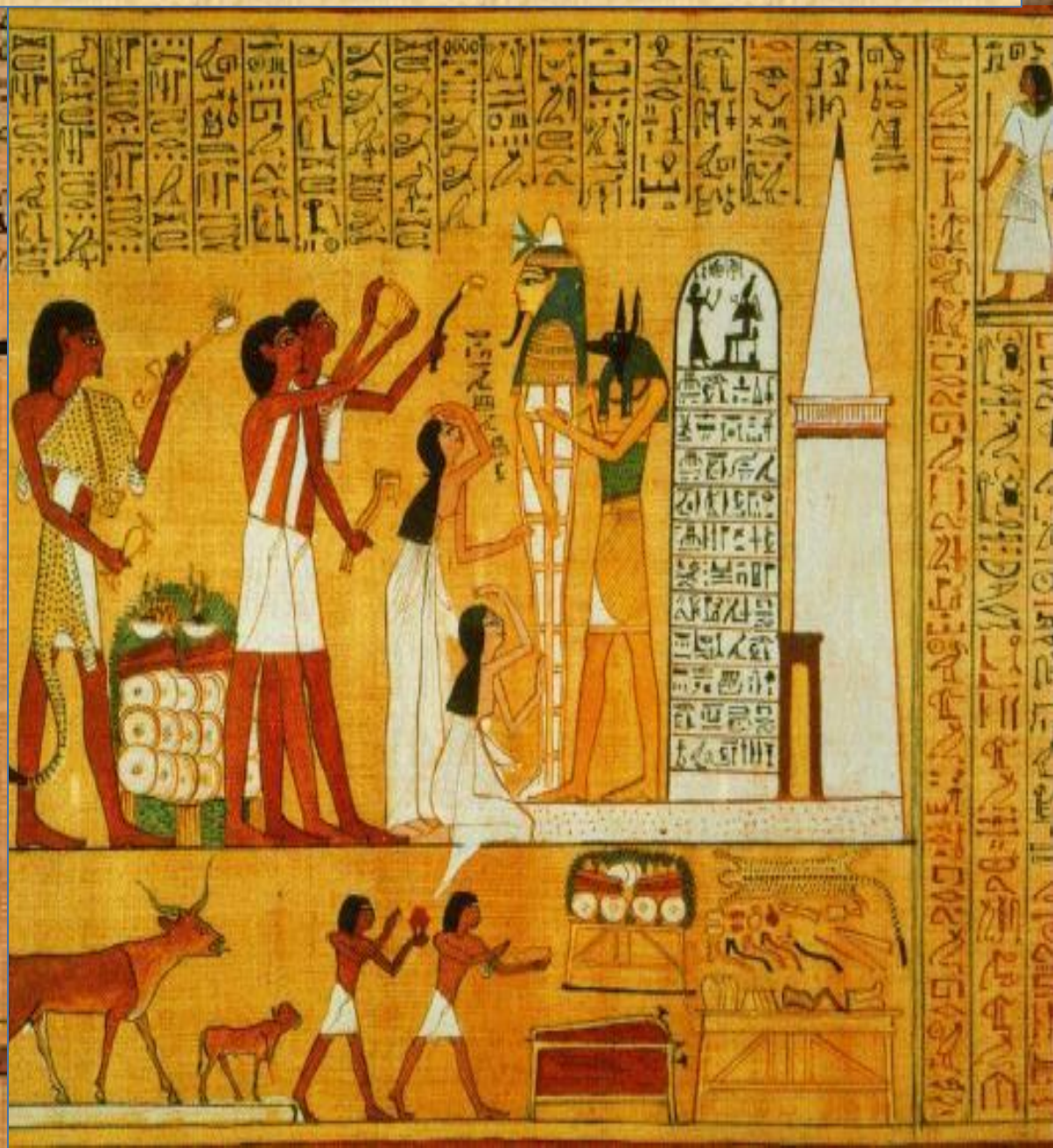

ДРЕВНЕЕГИПЕТСКАЯ СКУЛЬПТУРА

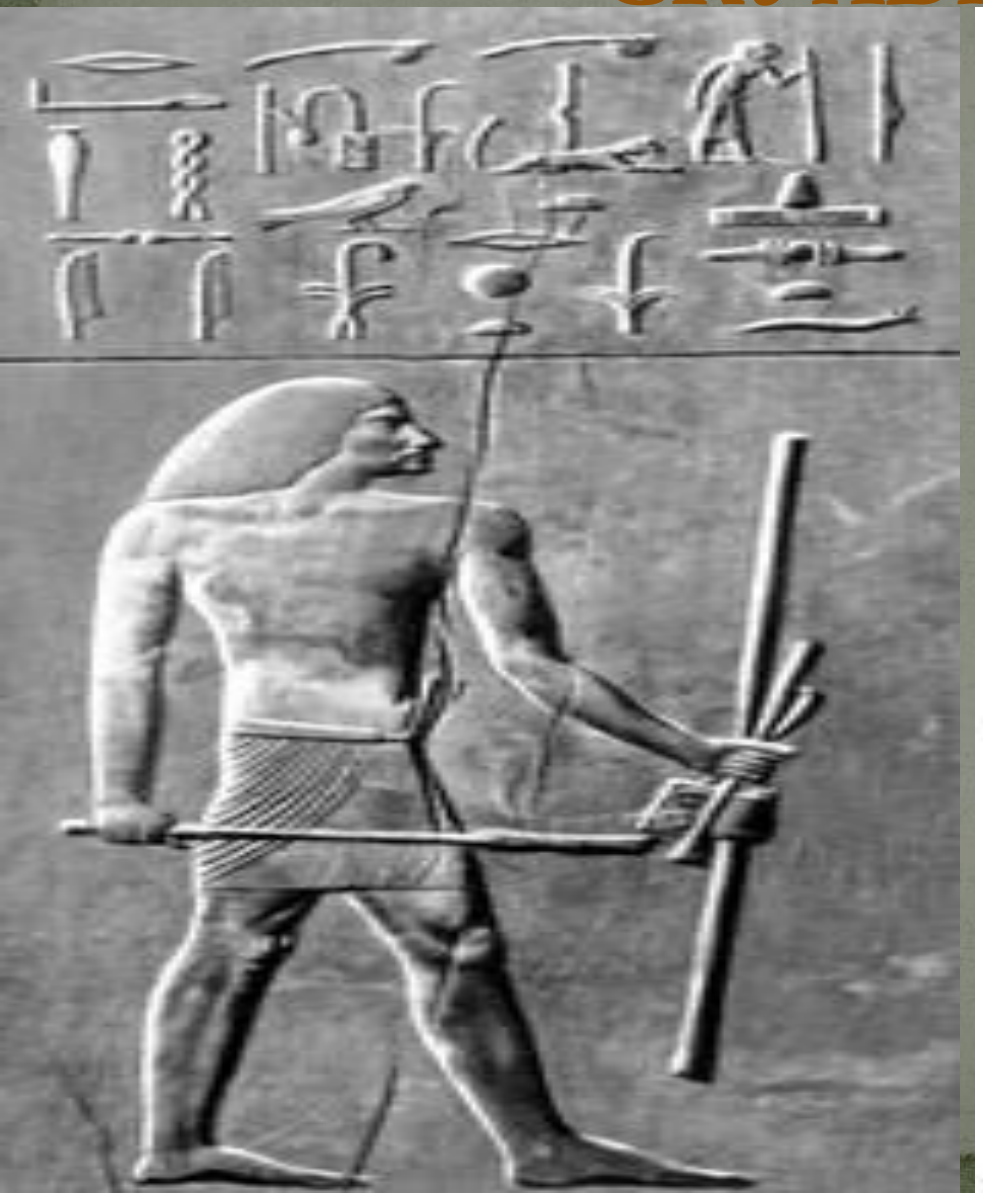

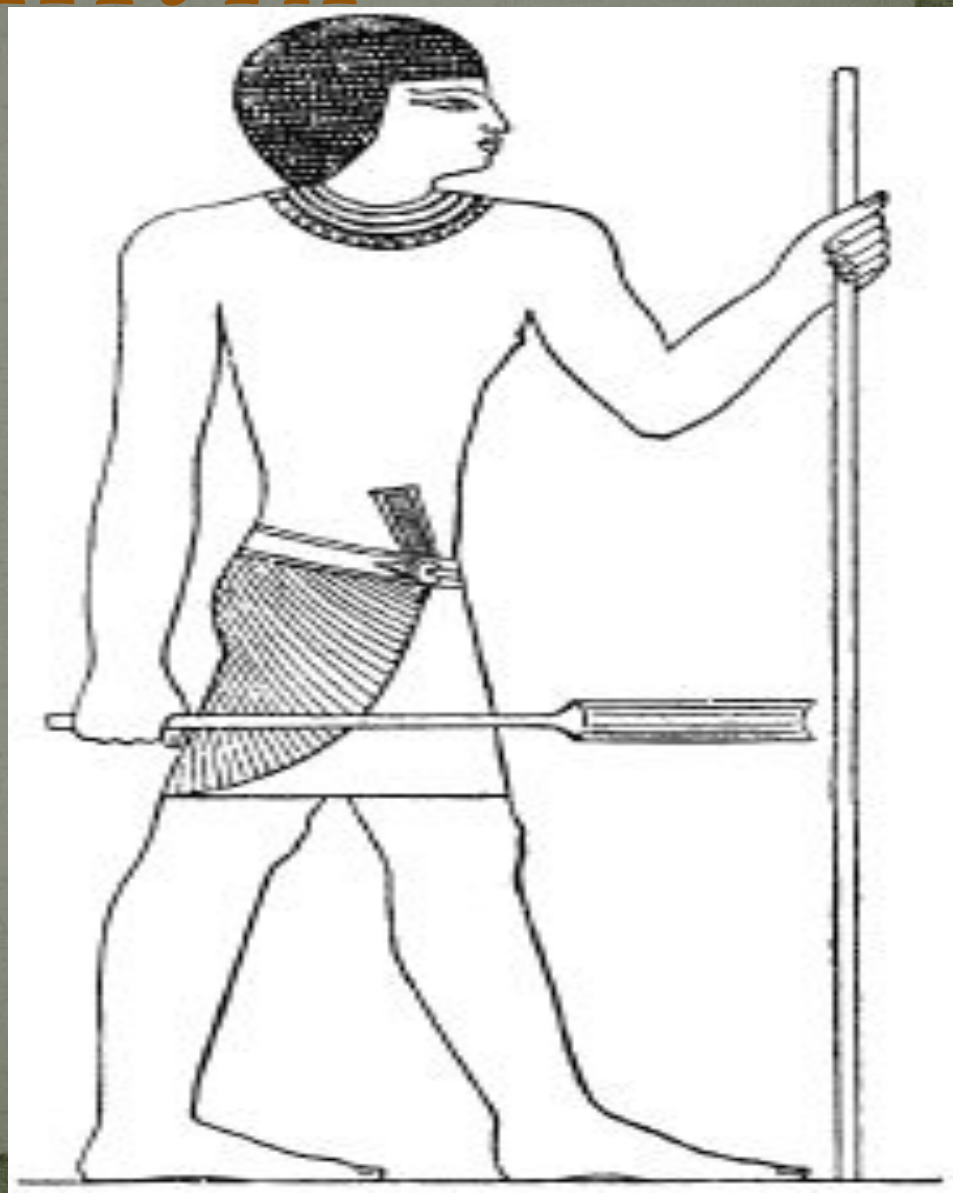

ПРАВИЛА ДЛЯ ХУДОЖНИКОВ ДРЕВНЕГО ЕГИПТА

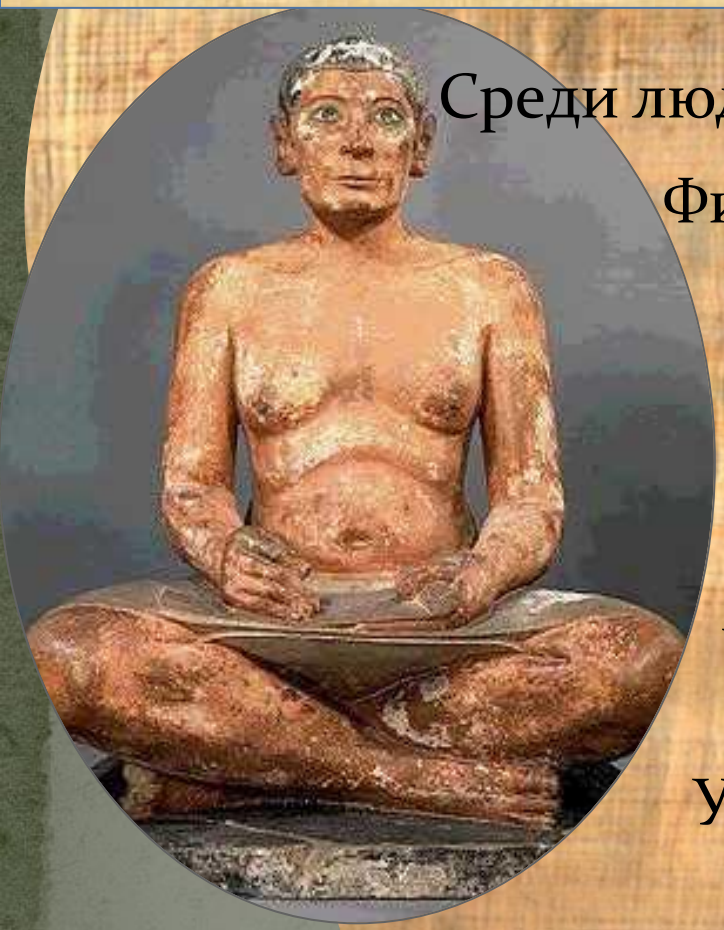

Среди людей крупнее всех изображали(?) **фараона**

Фигурки поменьше (?) **вельможи**

Самые маленькие фигурки (?)

земледельцев и ремесленников

У мужчин кожа (?) **тёмная**

У женщин кожа (?) **светлая**

Лицо и ноги рисовали (?) **как у стоящего боком**

Глаза и плечи рисовали (?) **как у стоящего прямо**

Установи соответствие

А) сфинкс
Б) колонна
В) пирамида
Г) обелиск

1) высокий столб – опора в здании
2) скульптура с телом льва и головой человека
3) высокий остроконечный каменный столб
4) гробница фараона

А	Б	В	Г