ВИДЫ ТРЕУГОЛЬКОВ ПО УГЛАМ

7 класс

VIII вид

Составила и провела: Вилкул Е.А.

- **<u>ВСПОМНИМ:</u>** виды углов и их построение.
- **<u>УЗНАЕМ:</u>** общее и различие треугольников по видам углов
- **<u>БУДЕМ УЧИТЬСЯ:</u>** строить треугольники с помощью циркуля и линейки.

ОПРЕДЕЛИТЕ ВИД УГЛОВ

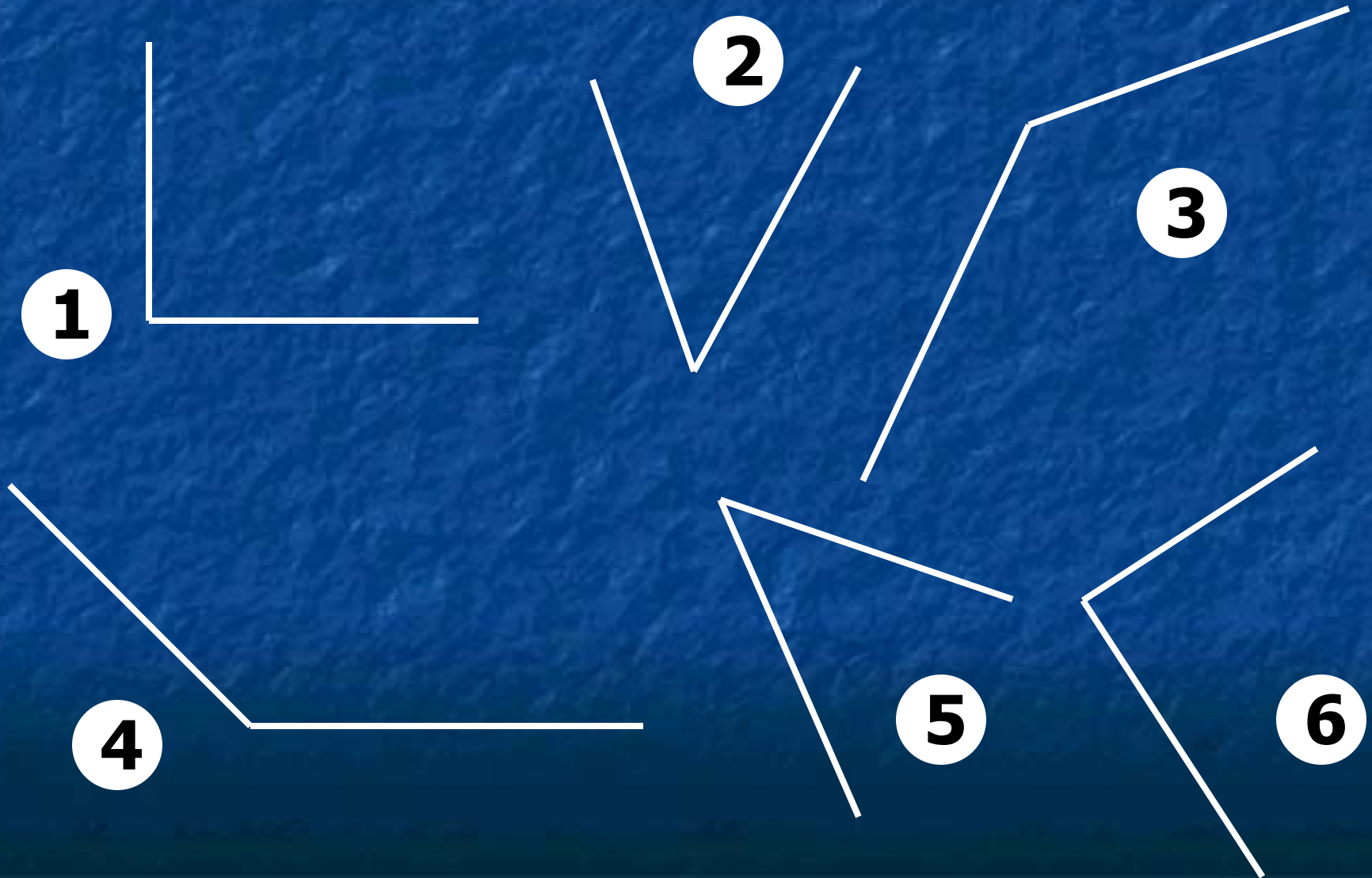

Установите сколько углов на рисунке.

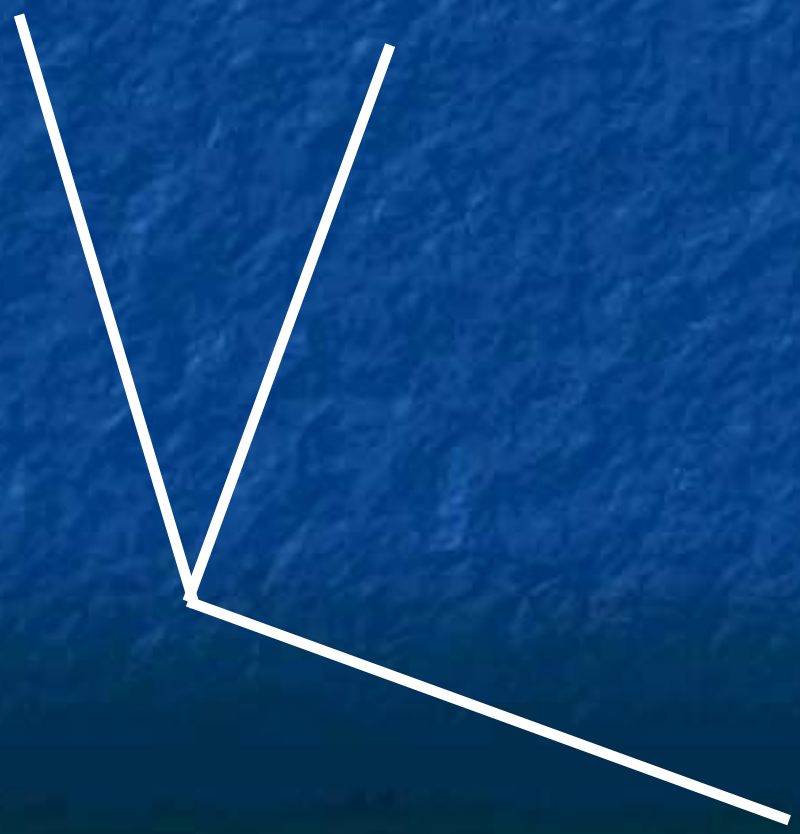

Определите вид каждого угла.

3 угла
Острый
Прямой
Тупой

Выделите треугольник с прямым углом

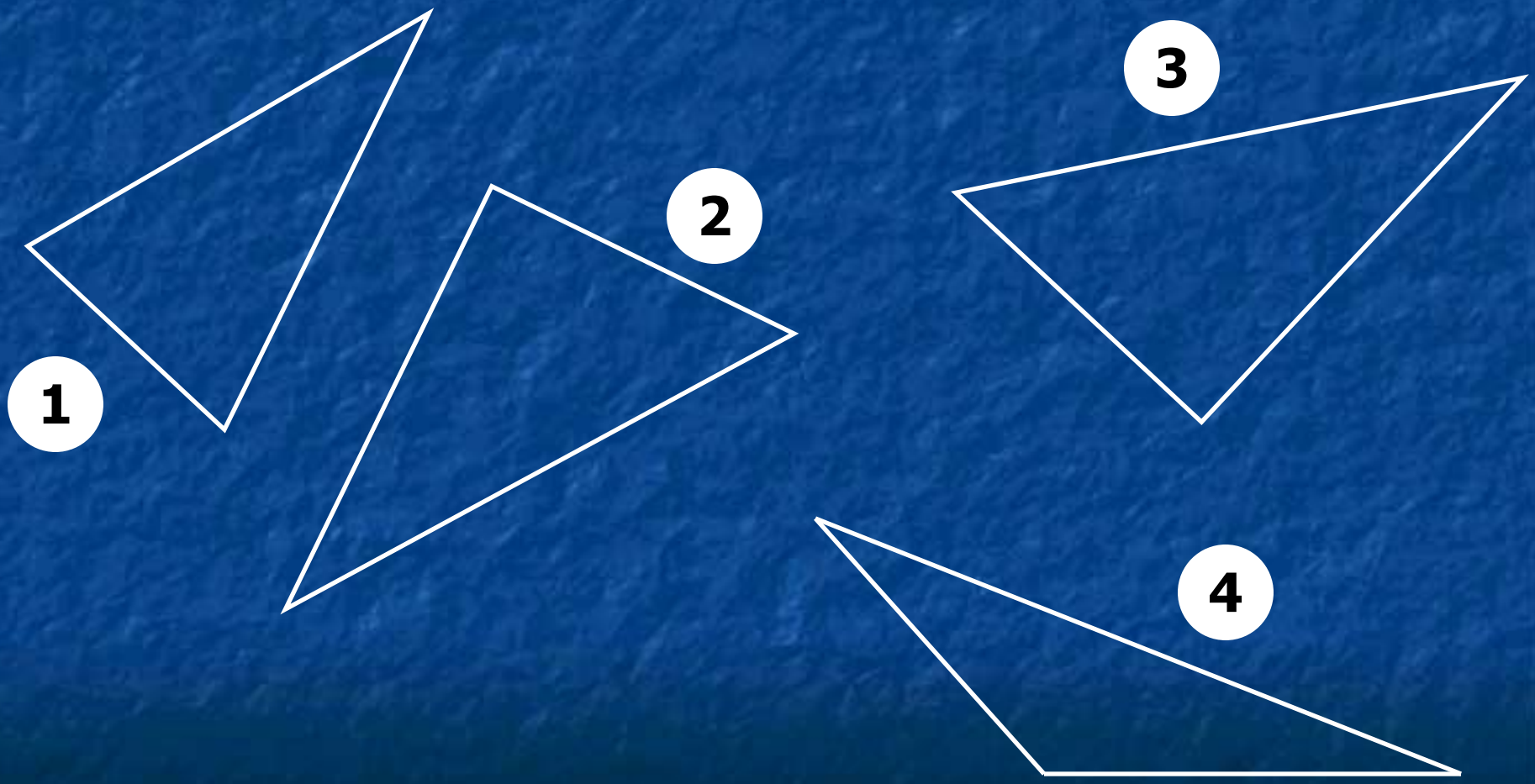

Как выглядит треугольник	Какие у треугольника углы	Название треугольника
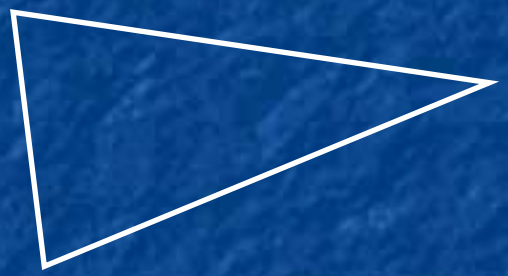	**Все углы острые**	**ОСТРОУГОЛЬНЫЙ**
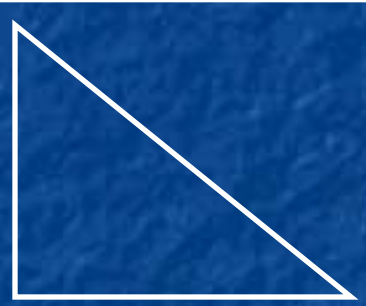	**Один угол прямой**	**ПРЯМОУГОЛЬНЫЙ**
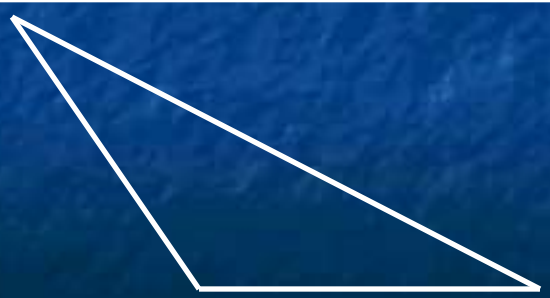	**Один угол тупой**	**ТУПОУГОЛЬНЫЙ**

Построение треугольников.

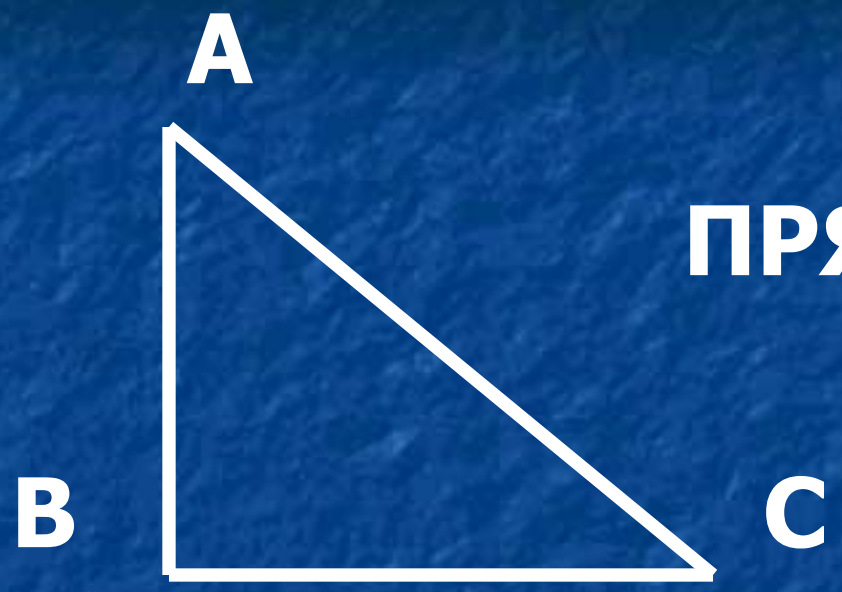

ПРЯМОУГОЛЬНЫЙ

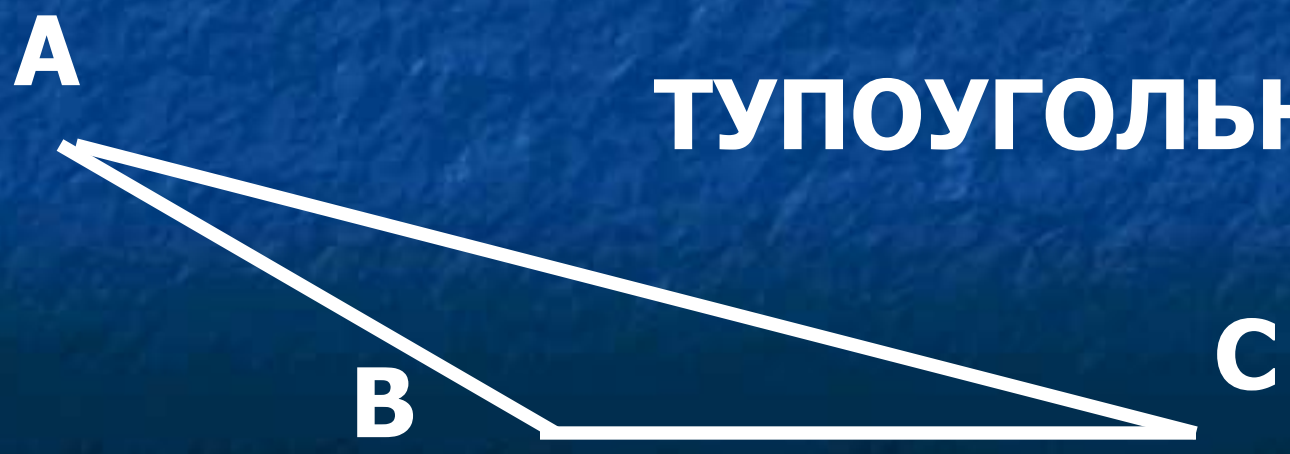

ТУПОУГОЛЬНЫЙ

ПОСТРОЕНИЕ ТРЕУГОЛЬНИКОВ

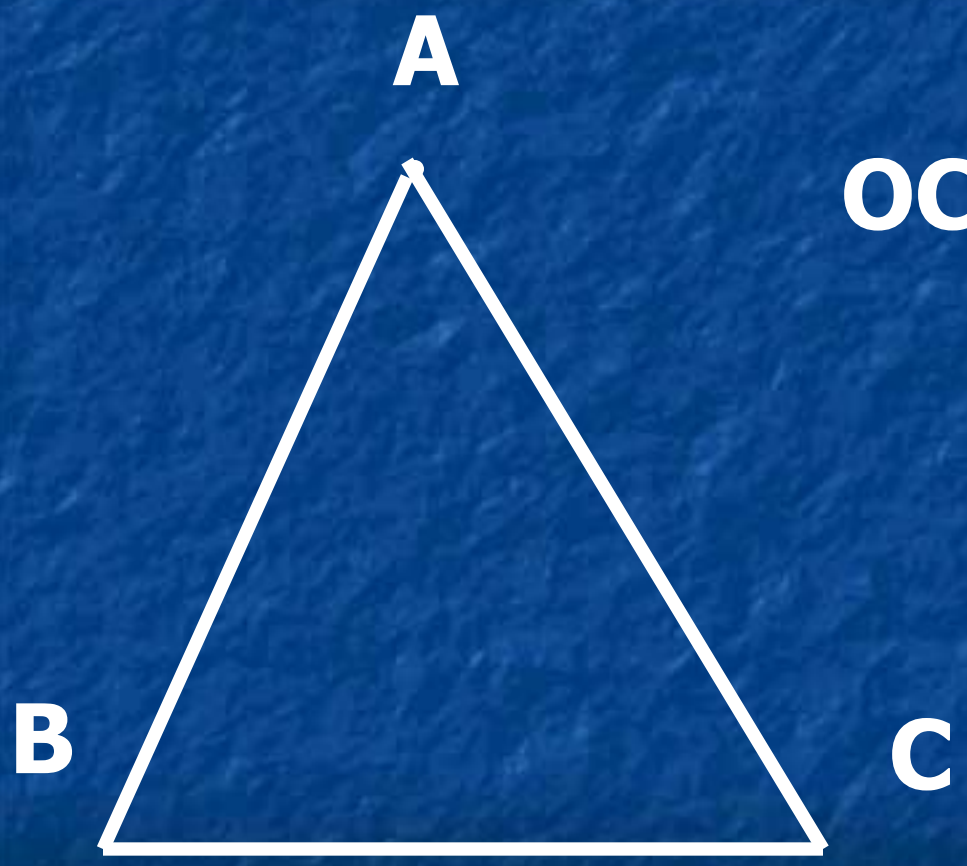

ОСТРОУГОЛЬНЫЙ

Построение треугольника

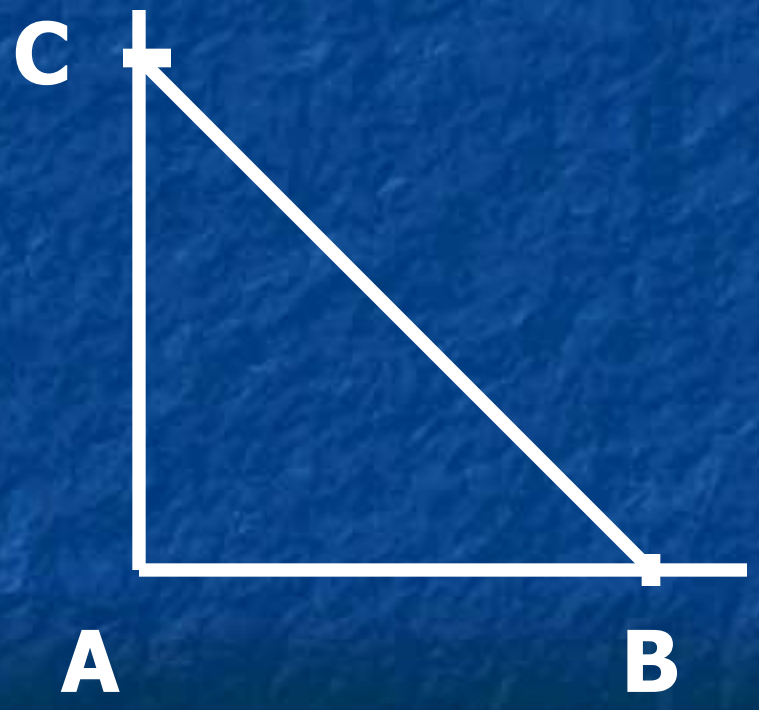

- Дано:

Угол А – прямой

АВ – 6 см

АС – 5 см

ПРЯМОУГОЛЬНЫЙ

Построение треугольника с помощью циркуля и линейки

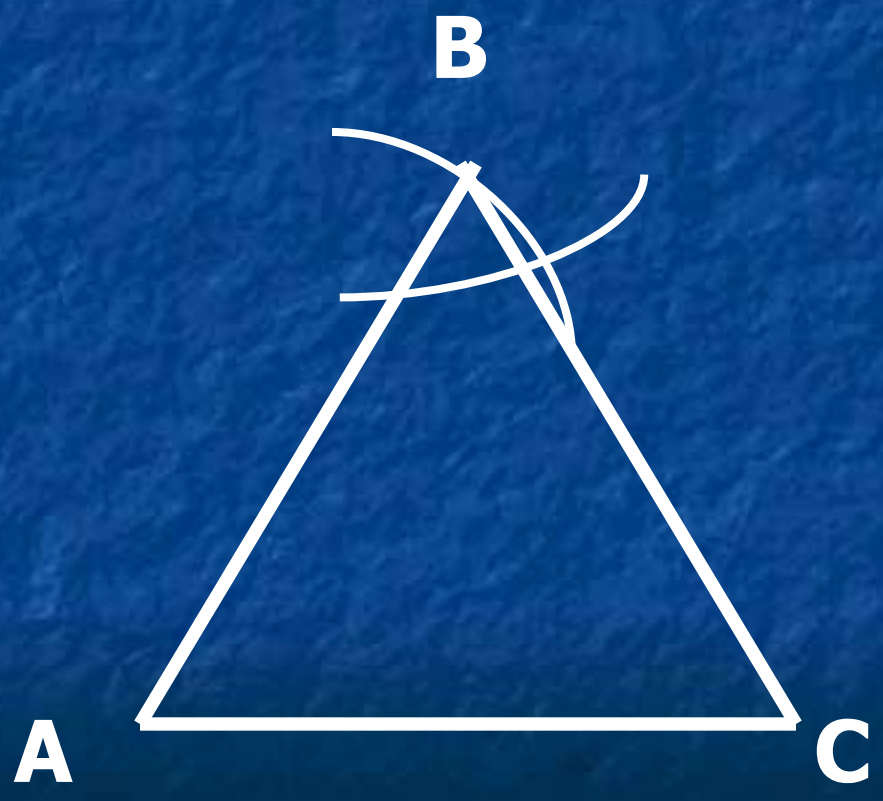

- Дано:

АС – 7см

АВ – 6см

АС – 6см

остроугольный

Домашнее задание

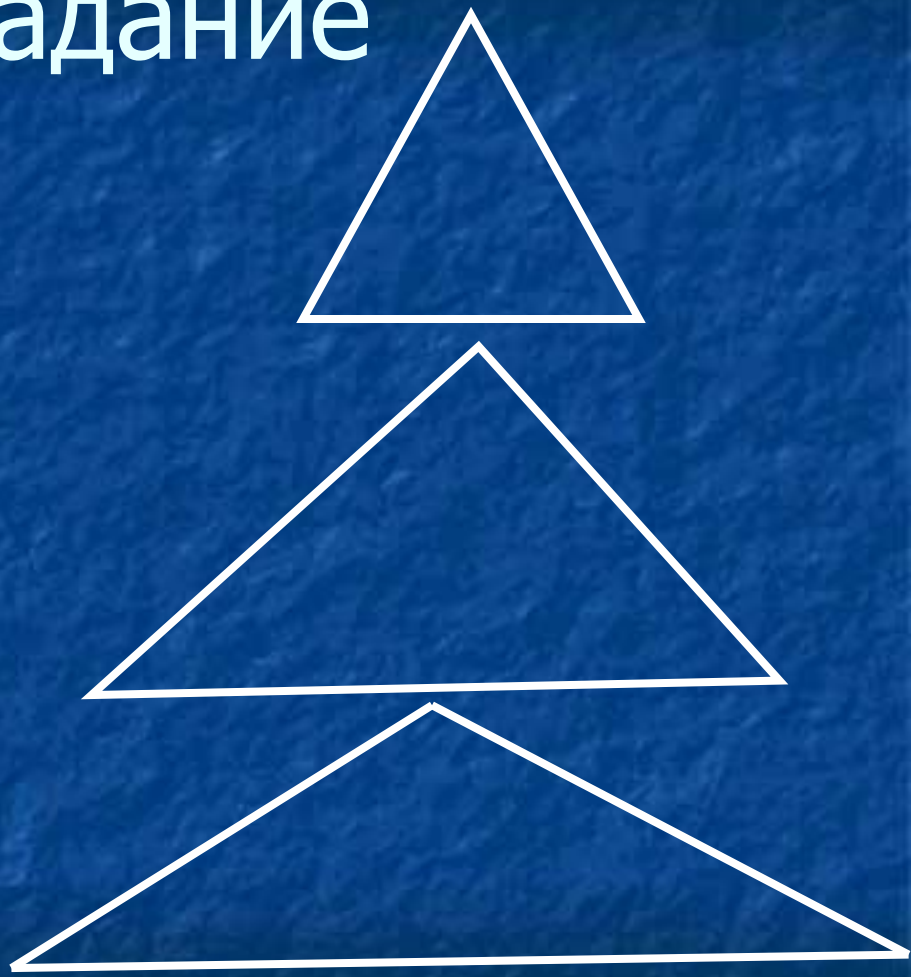

- Вырезать из цветной бумаги треугольники
- Наклеить их в тетрадь в такой же последовательности
- Подписать название каждого треугольника