Координаты на прямой

Задания для устного счета

Упражнение 19

6 класс

Назовите координаты точек

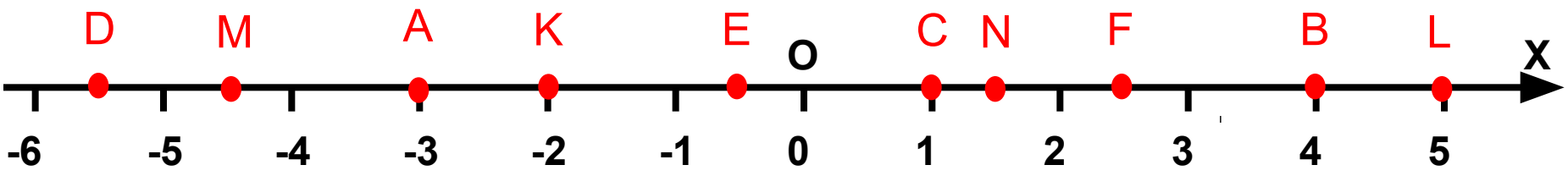

На каком расстоянии от точки О находится точка А?

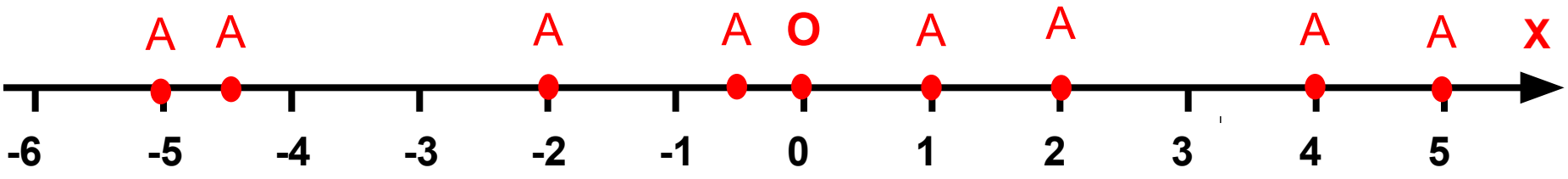

Чему равно расстояние между точками А и В?

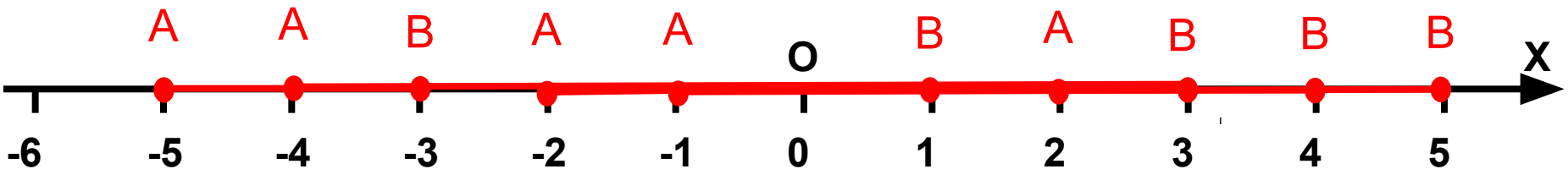